Творческая работа

на тему:

ПРИЗНАКИ ПАРАЛЛЕЛЬНОСТИ ПРЯМЫХ.

Проект подготовила:

Ученица 7 класса

МОУ Петровская СОШ

Спиридоновой Анны.

Добрый день! Меня зовут Умняша . Я сегодня буду Вашим помощником. Хочу познакомить Вас с миром геометрии. И проверить, как вы умеете решать задачи на тему: параллельность прямых. Ну что начнем?

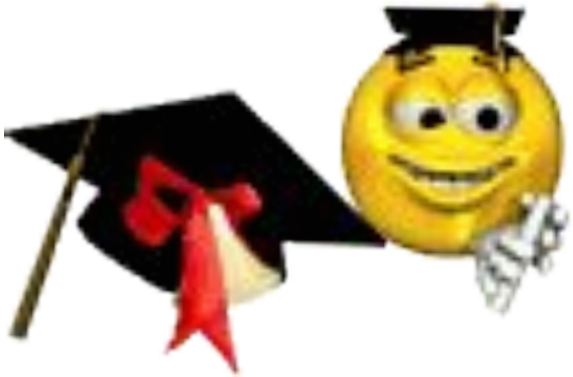

Понятие параллельности нам давно известно. А учёные знали его уже 2500 лет назад.

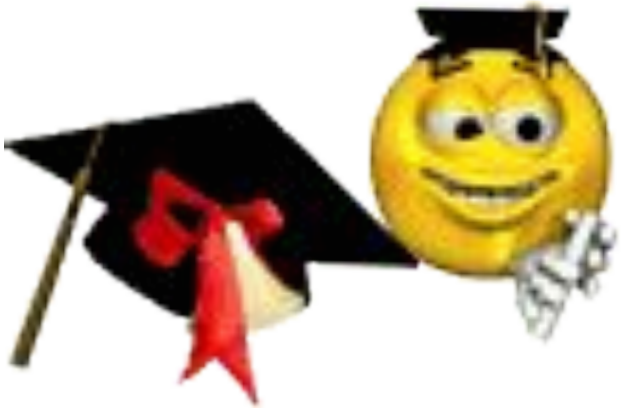

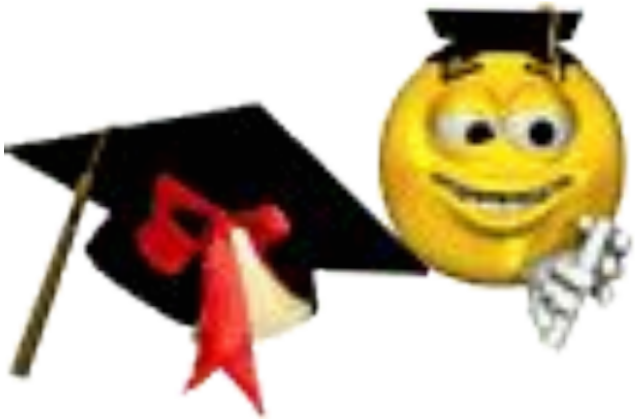

Греческое слово **параллелой**, означающее **рядом идущие, друг подле друга проведенные** (прямые),стало употребляться в качестве геометрического термина ещё 2500 лет назад в школе Пифагора.

Пеxаm!!!

Задача №1

Задача №1

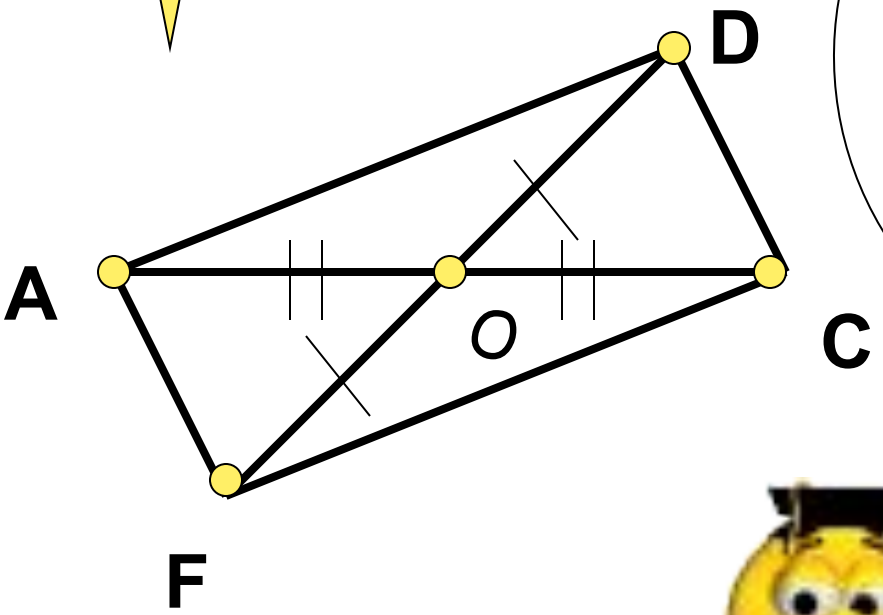

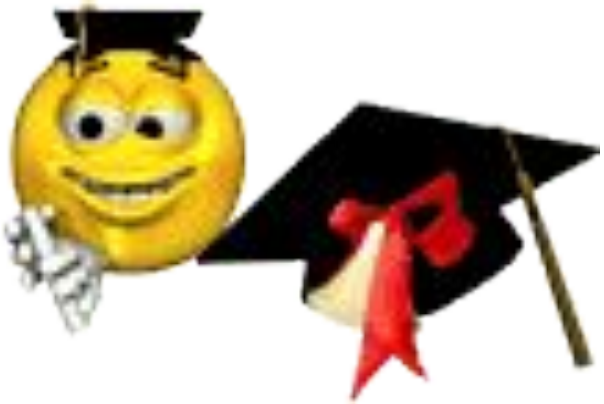

Дано: ADCF - прямоугольник
AO=OC; DO=OF

Доказать:

AD||FC; AF||CD

Задача №2

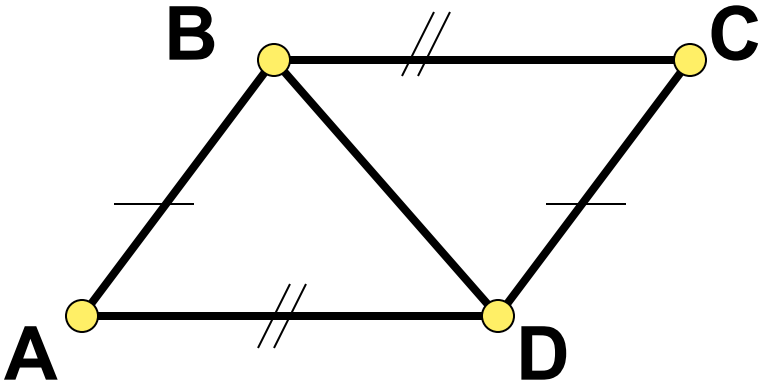

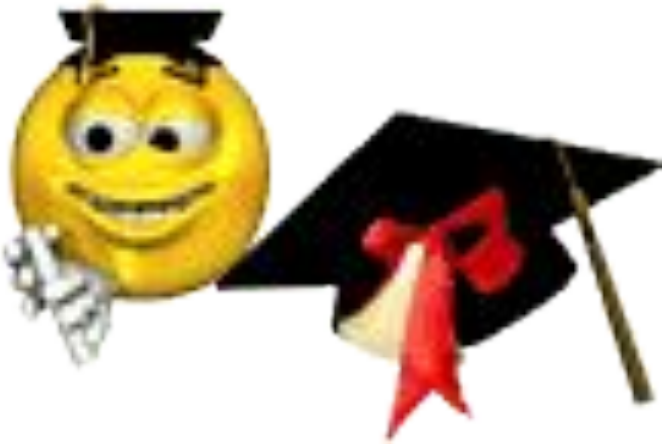

Дано: AB=CD, AD=BC

Доказать:

BC||AD;AB||CD

Задача №3

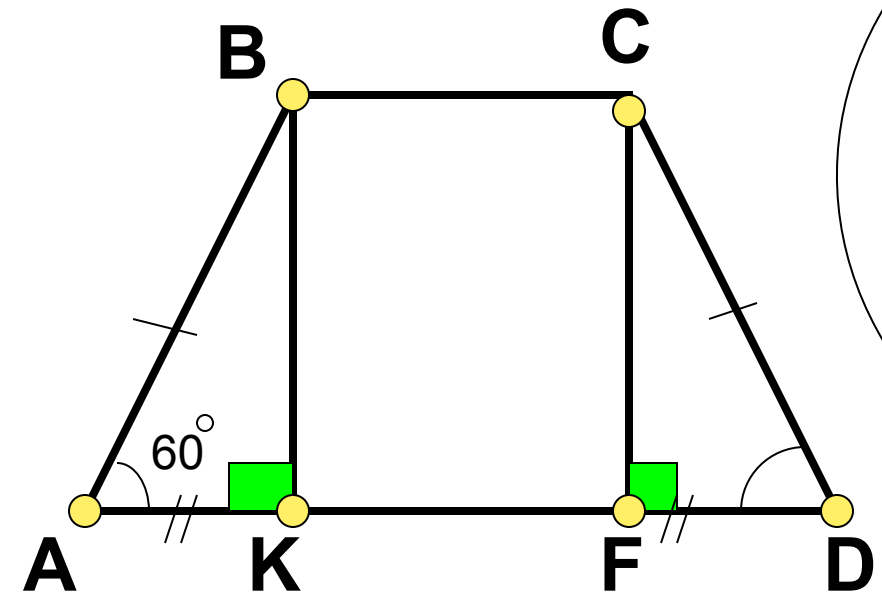

Дано: AB=CD;
AK=FD;
∠BAK=∠CDF = 60°

Доказать:

BK||CF

Найти: ∠ Д

Задача №4

Задача №4

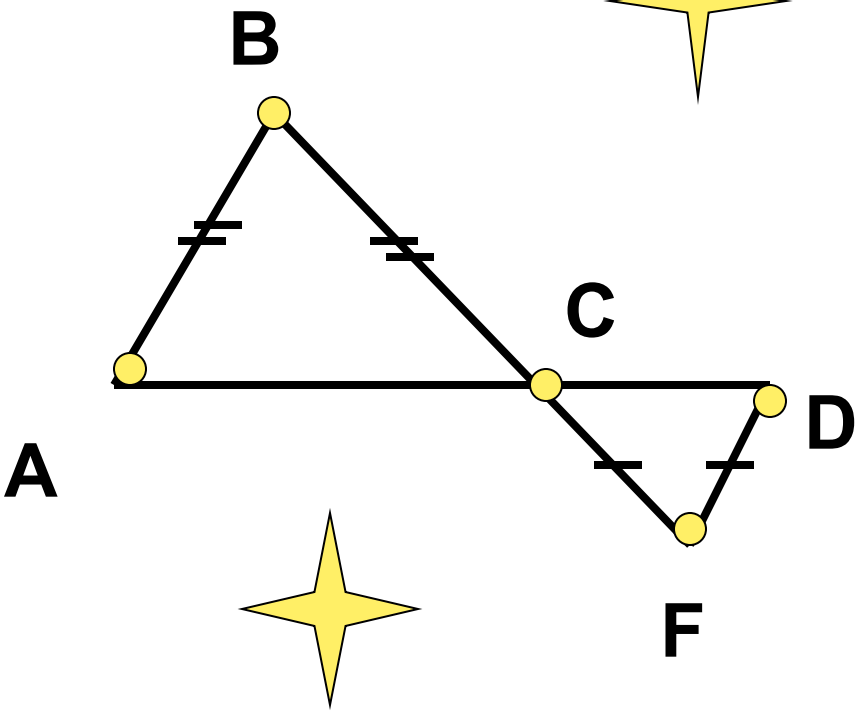

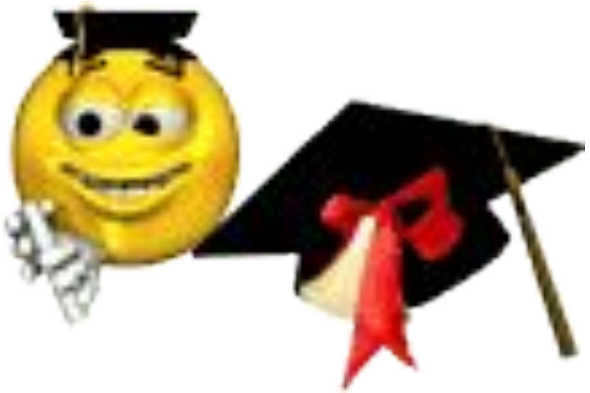

Дано: BA=BC;
CF=FD

Доказать:

AB||DF

Задача №5

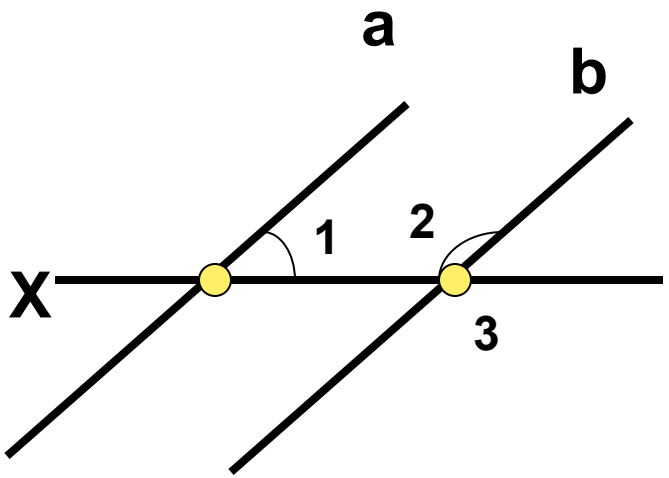

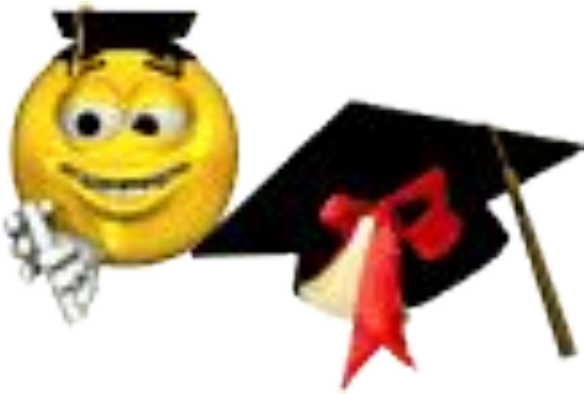

Дано:

a||b;

∠1 : ∠2 = 2:7

Найти: ∠3

Задача №6

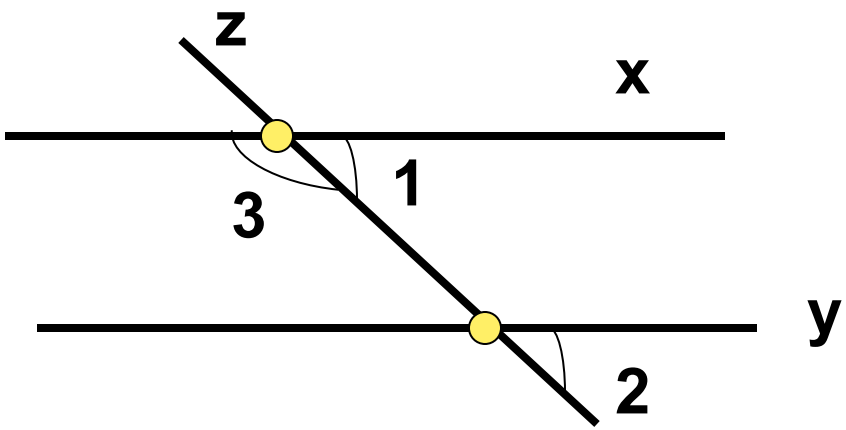

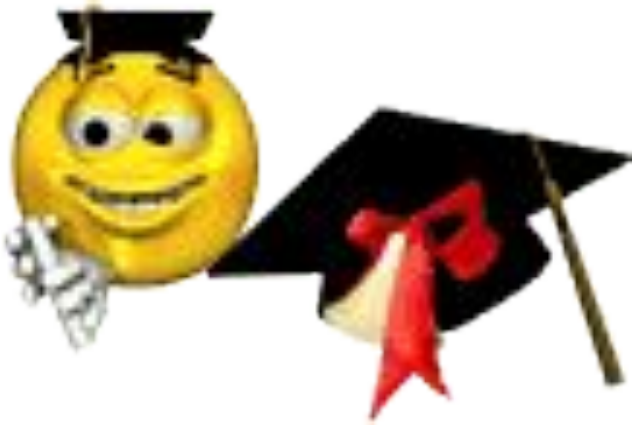

Дано: x||y

∠1 : ∠2 = 2 : 7

Найти: ∠3

Задача №7

Задача №7

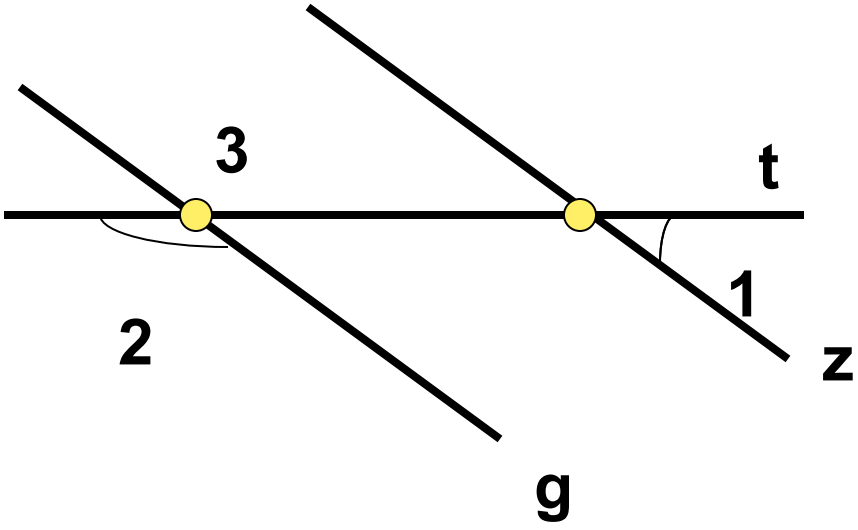

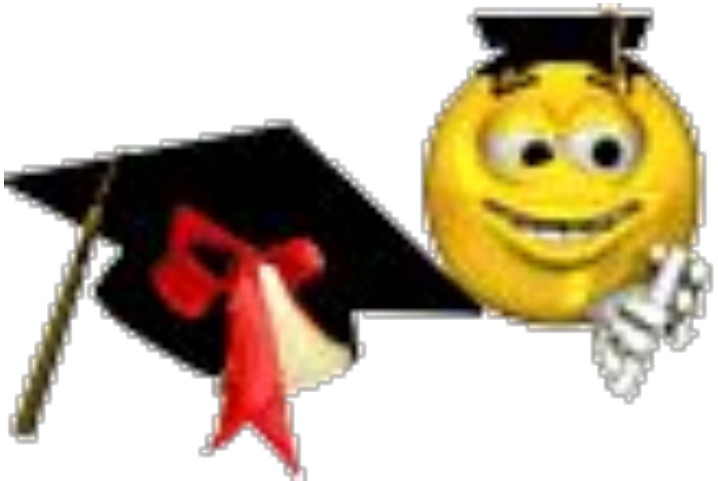

Дано: x||y

∠ 1 : ∠ 2 = 2 : 7

Найти: ∠ 3

Задача №8

Задача №8

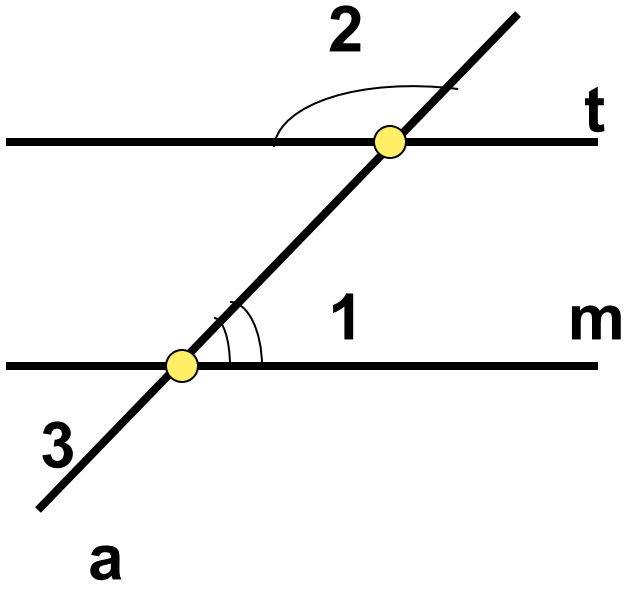

Дано: t || m

∠ 2 на 90° больше ∠ 1

Найти: ∠ 3

Задача №9

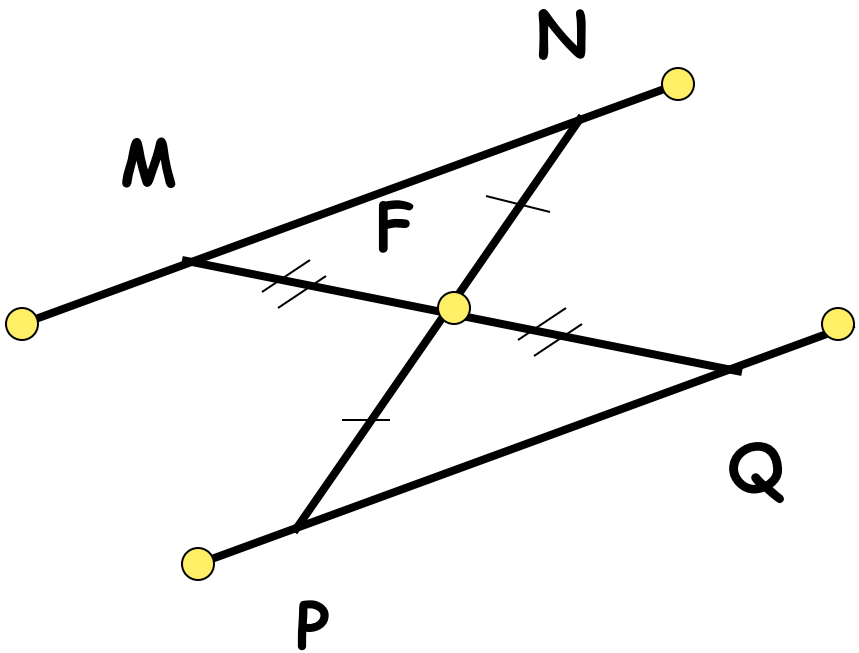

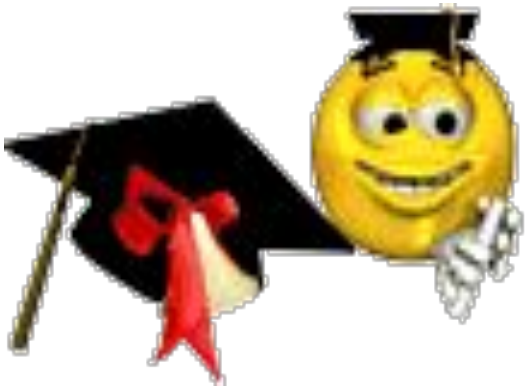

Дано: NF=PF;

MF=QF

Доказать:
MN||PQ

Задача №10

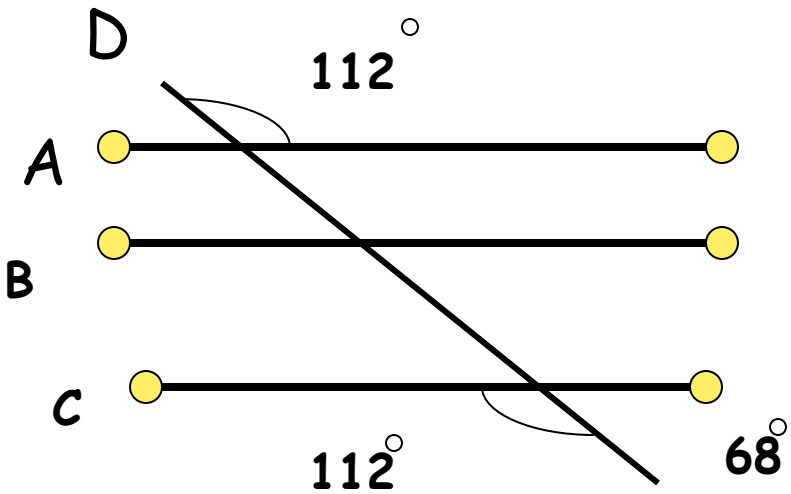

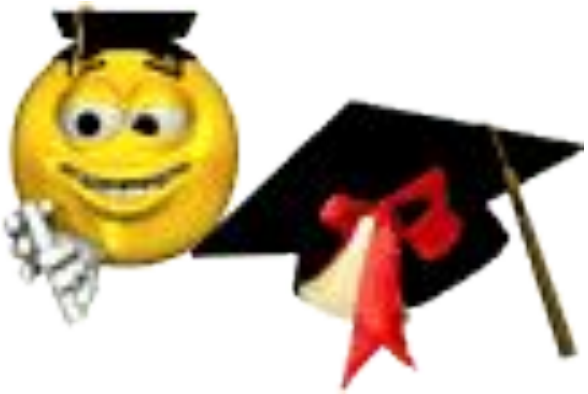

Какие из прямых а,в,с изображенных на рисунке, являются параллельными?

Друзья вы действительно прекрасно знаете геометрию и поэтому я вам вручаю эту медаль, вы действительно ее заслужили.

МЕДАЛЬ.

ЛУЧШИЕ ЗНАТОКИ ГЕОМЕТРИИ

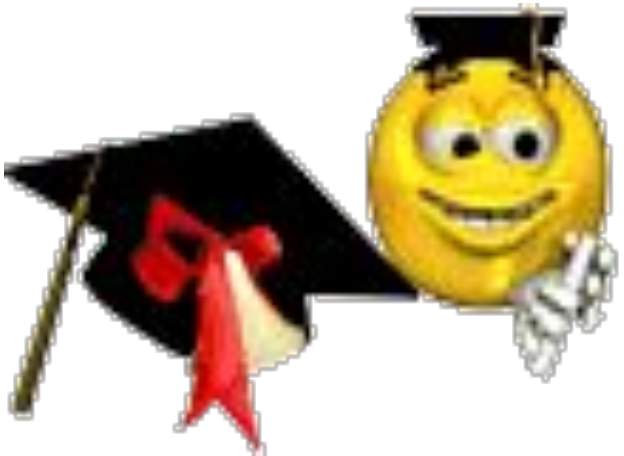

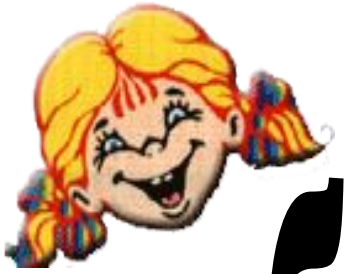

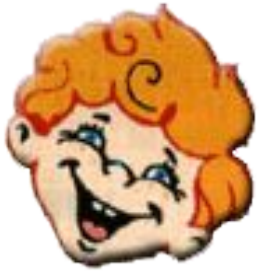

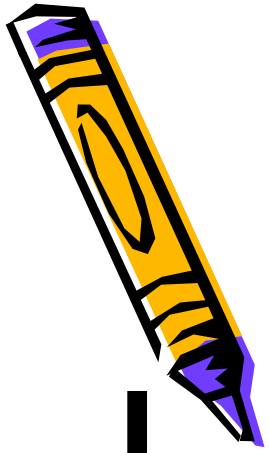

Спасибо за внимание!

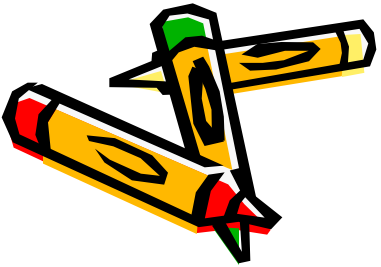

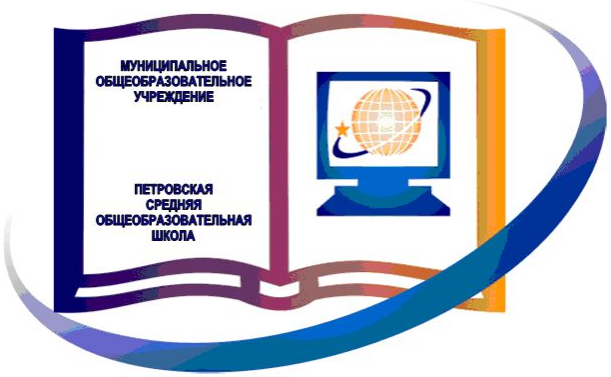