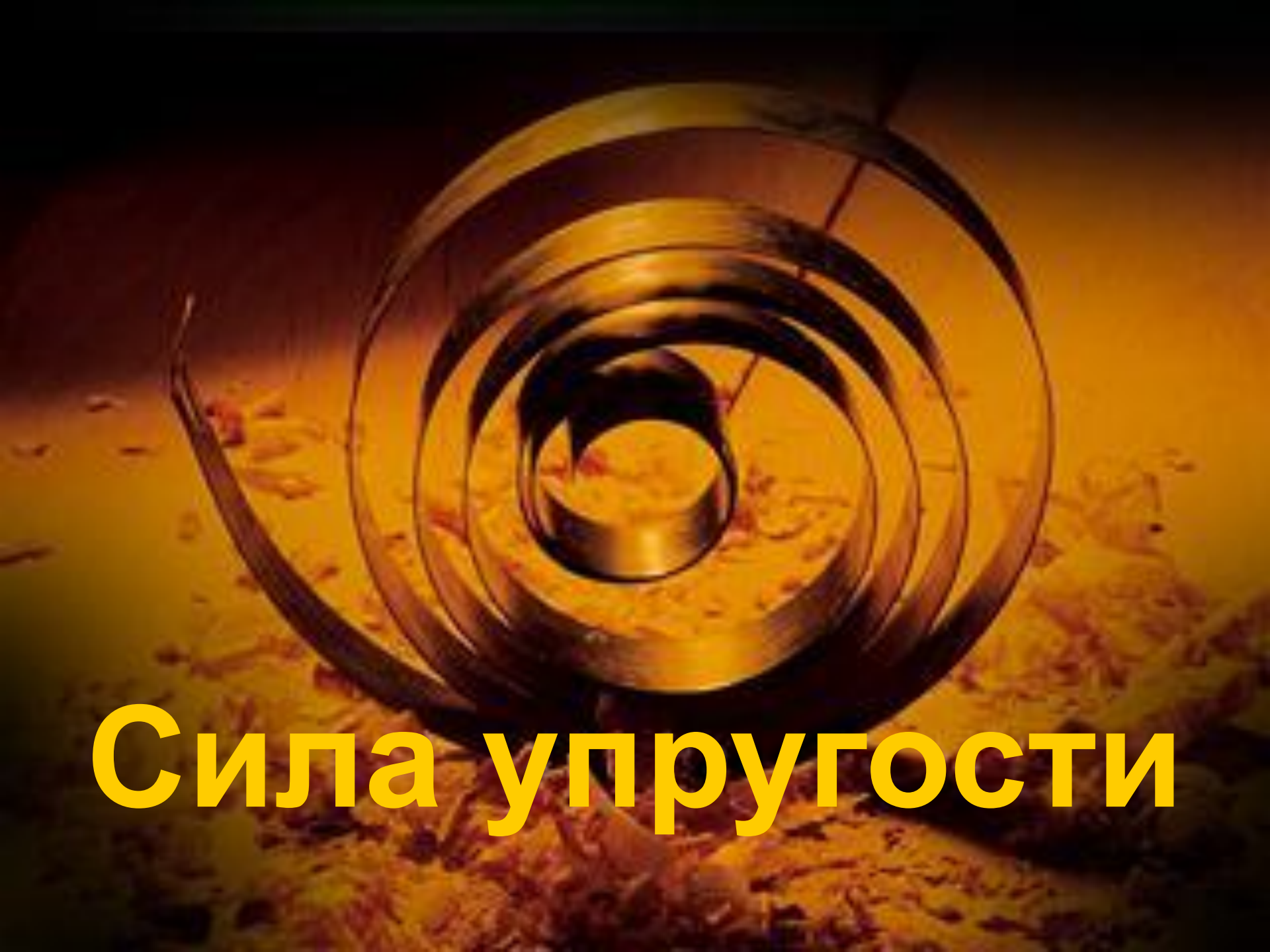

Сила упругости

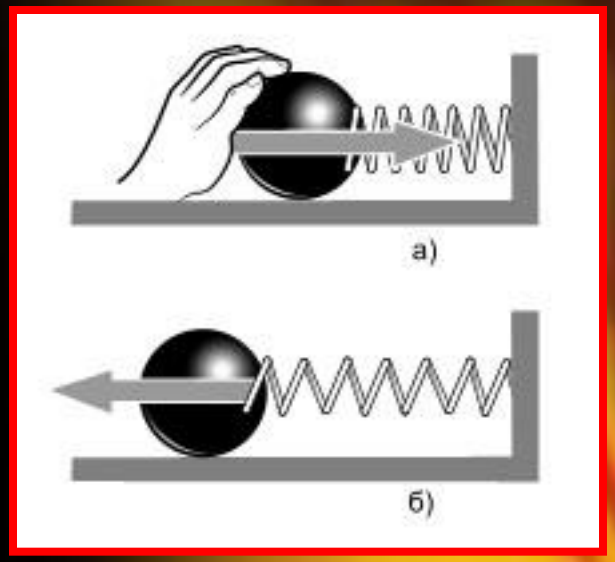

$\vec{F}_{упр}$

Сила упругости – сила, возникающая при деформации тела и направленная противоположно направлению смещения частиц при деформации

$m\vec{g}$

Условия возникновения силы упругости - деформация

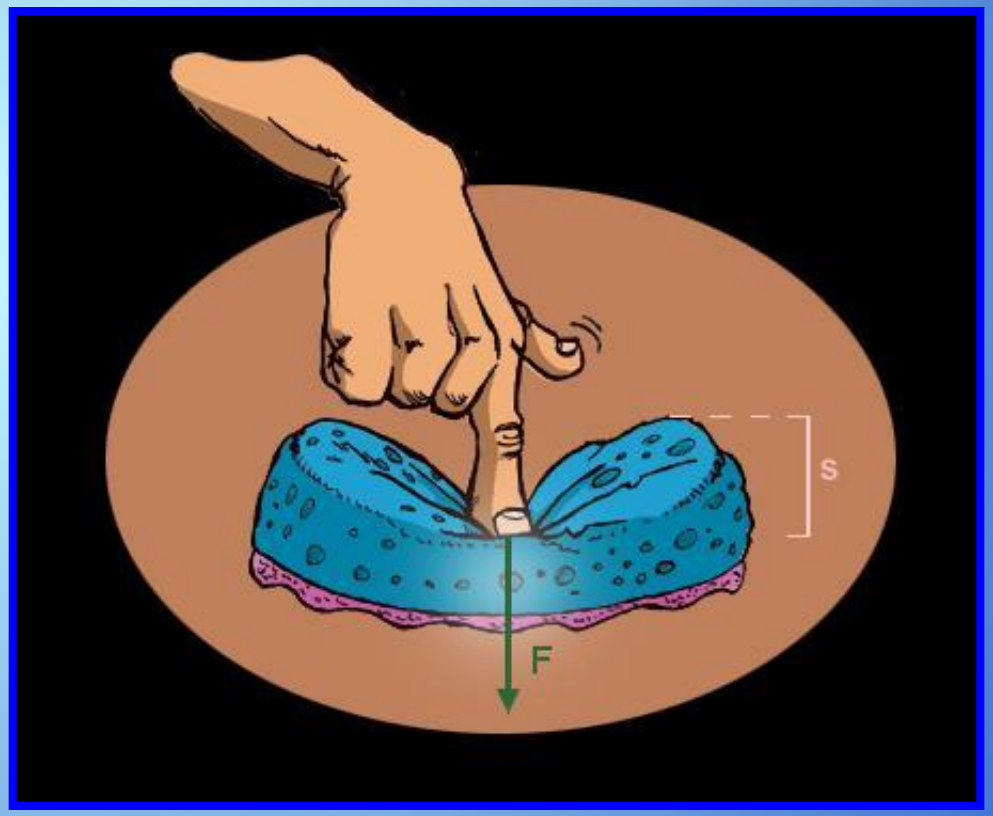

Под деформацией понимают изменение объема или формы тела под действием внешних сил

Причины деформации

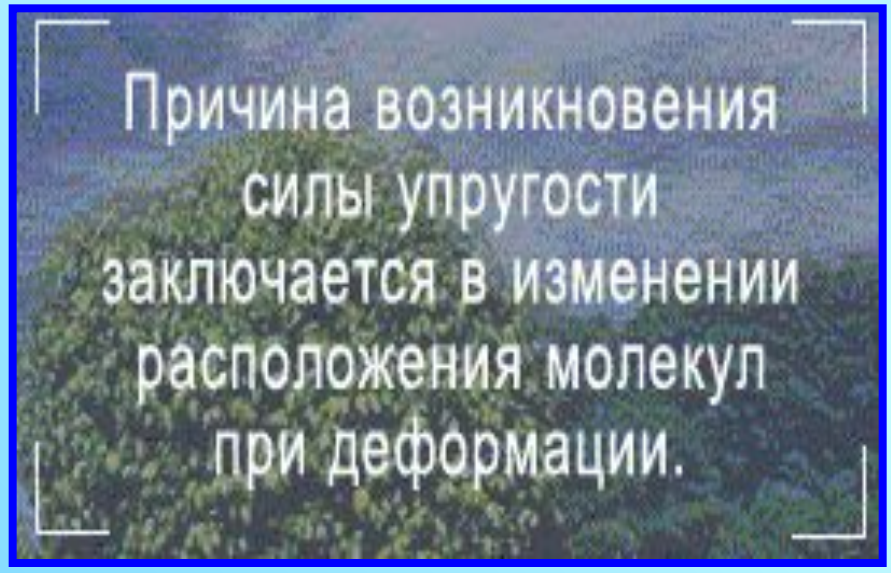

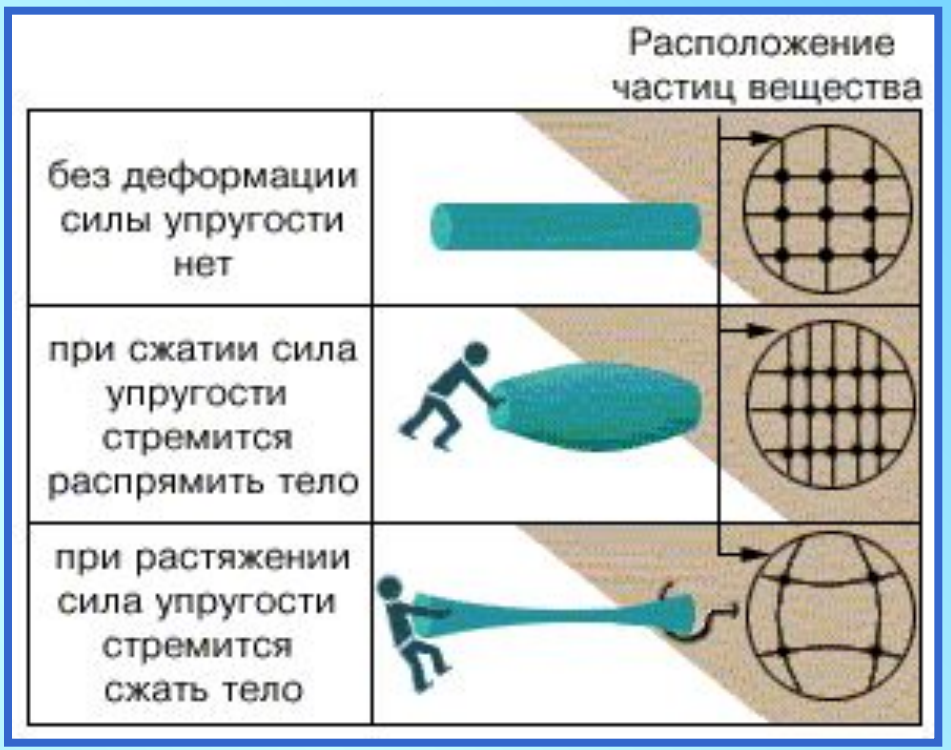

При изменении расстояния между атомами изменяются силы взаимодействия между ними, которые стремятся вернуть тело в исходное состояния. Поэтому силы упругости имеют электромагнитную природу.

Виды деформаций

Упругие – исчезают после прекращения действия внешних сил:	Пластические – не исчезают после прекращения действия внешних сил
Растяжения и сжатия	
Сдвига	
Изгиба	
Кручения	

Основные типы упругой деформации

Растяжение и сжатие

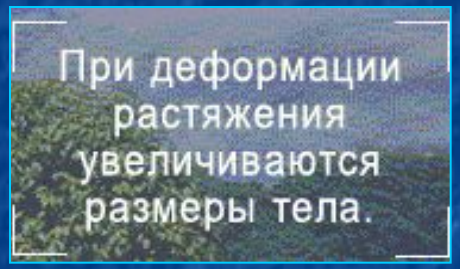

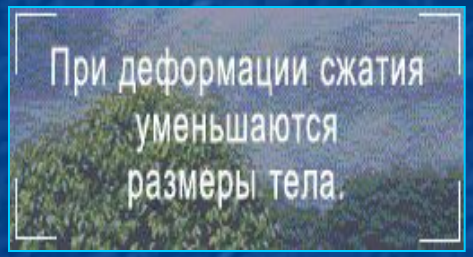

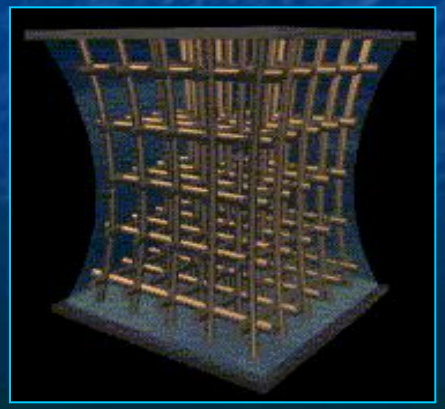

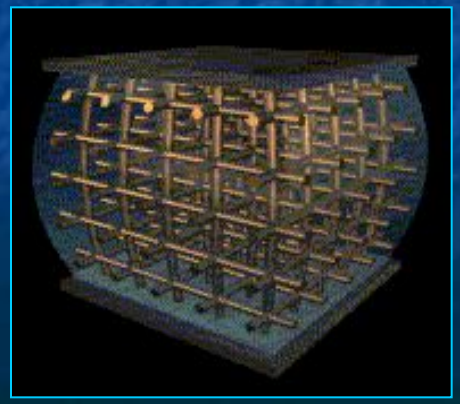

Основные типы упругой деформации

Сдвиг

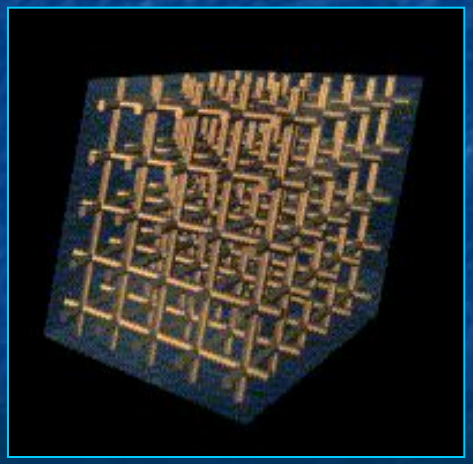

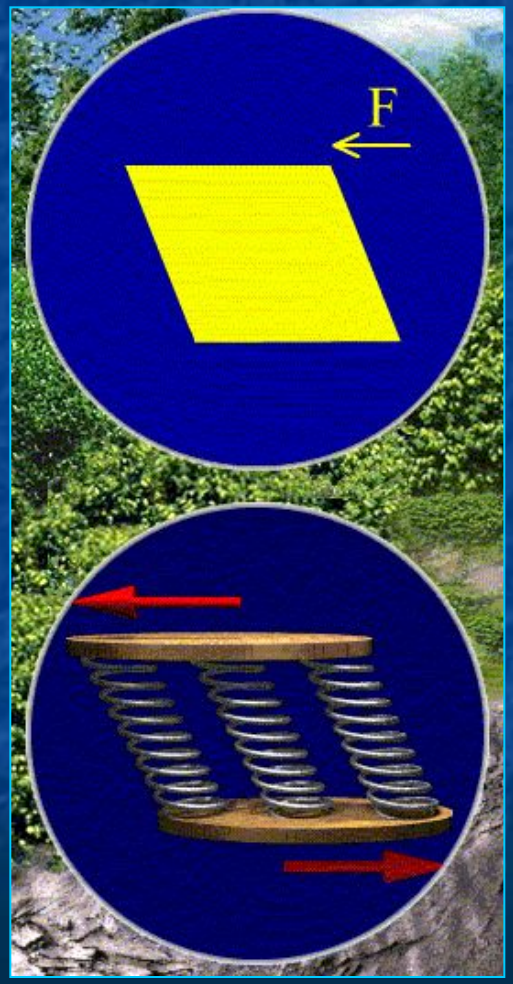

Основные типы упругой деформации

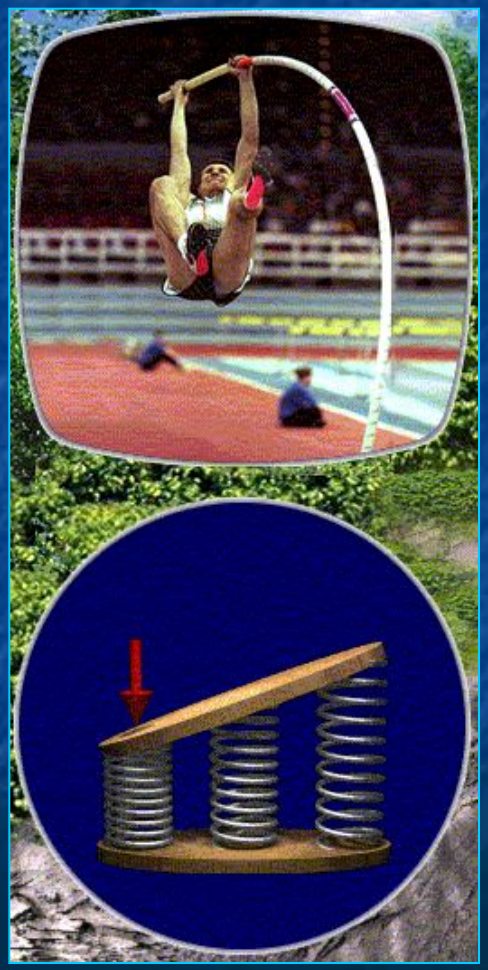

Изгиб – сочетание растяжения и сжатия

При деформации изгиба одни размеры тела увеличиваются, а другие - уменьшаются.

Основные типы упругой деформации

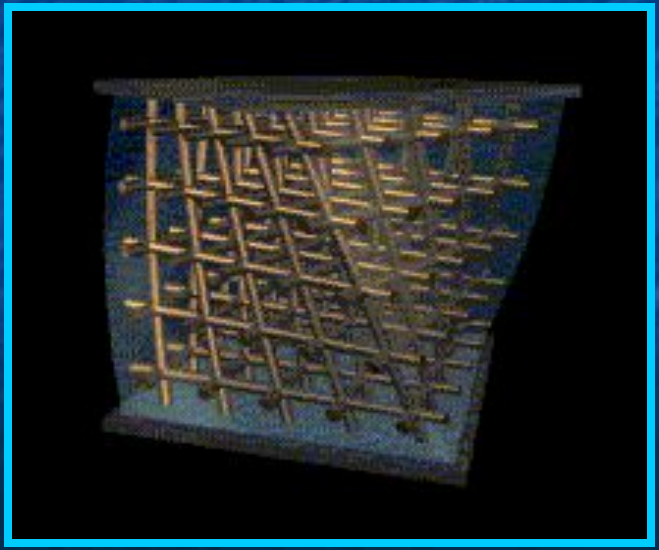

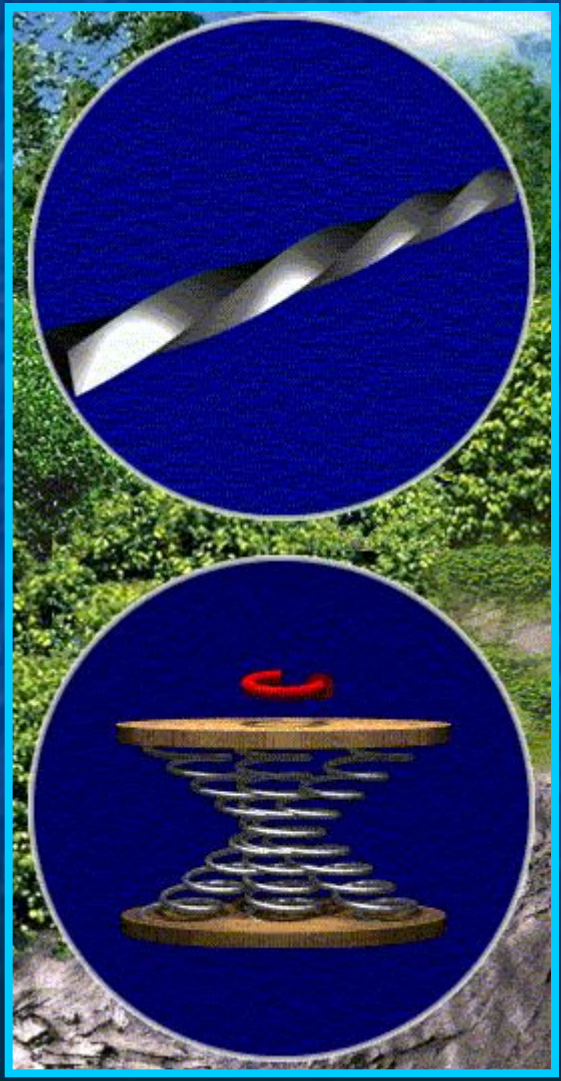

Кручение – сводится к сдвигу

От чего зависит сила упругости?

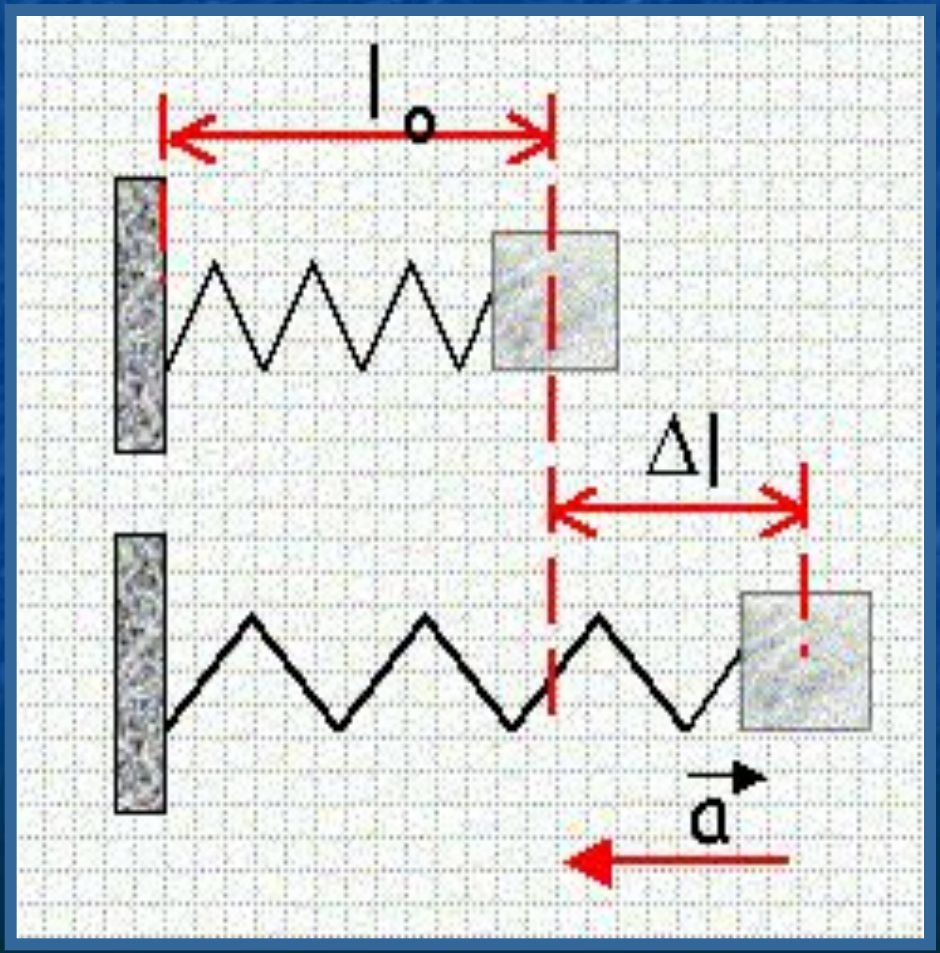

$$\Delta l = l - l_0$$

абсолютное растяжение или сжатие тела

Δ l > 0 *при растяжении,*

Δ l < 0 *при сжатии*

[Δ l] = м

Сила упругости прямо пропорциональна абсолютному удлинению (растяжению) тела

$$F \sim |\Delta l|$$

Формула закона Гука

(в проекции на ось X)

$$F_x = -kx$$

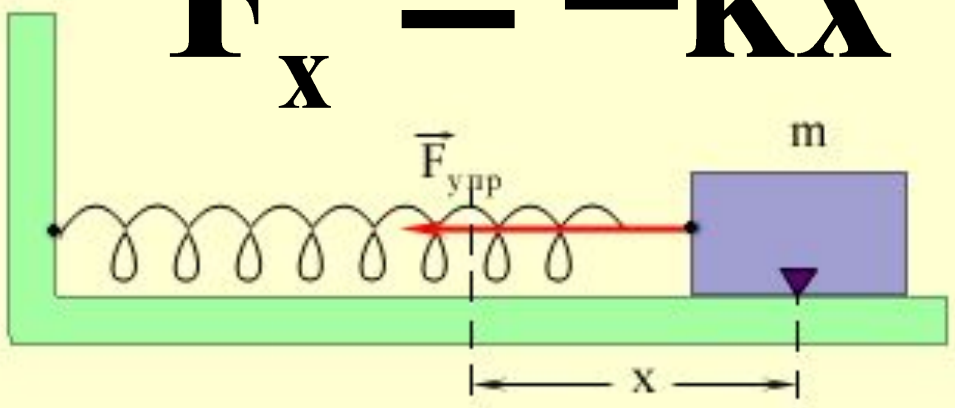

x = Δ l - удлинение тела,

k – коэффициент жесткости [k] = Н/м

Что называется жесткостью тела?

$$k = \frac{F_x}{|x|}$$

Коэффициент жесткости зависит от формы и размеров тела, а также от материала.

Он численно равен силе упругости при удлинении тела на 1 м.

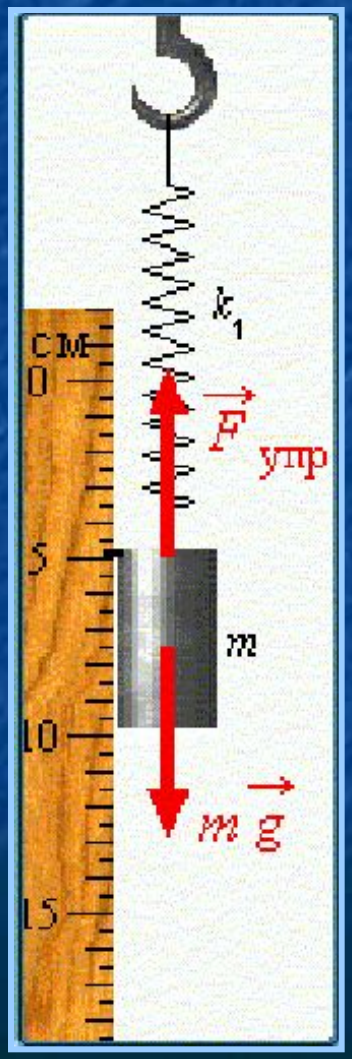

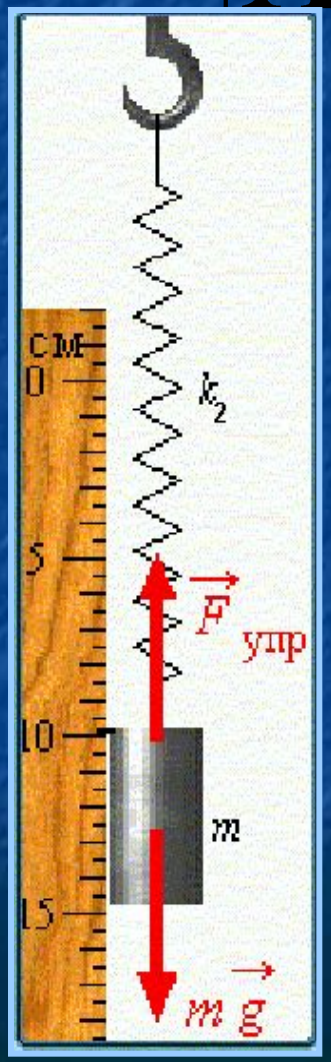

При действии одной и той же силы на разные пружины они имеют разное абсолютное удлинение (сжатие), т.к. жесткость первой пружины больше жесткости второй. ($к_1 > к_2$)

Графическое представление закона Гука

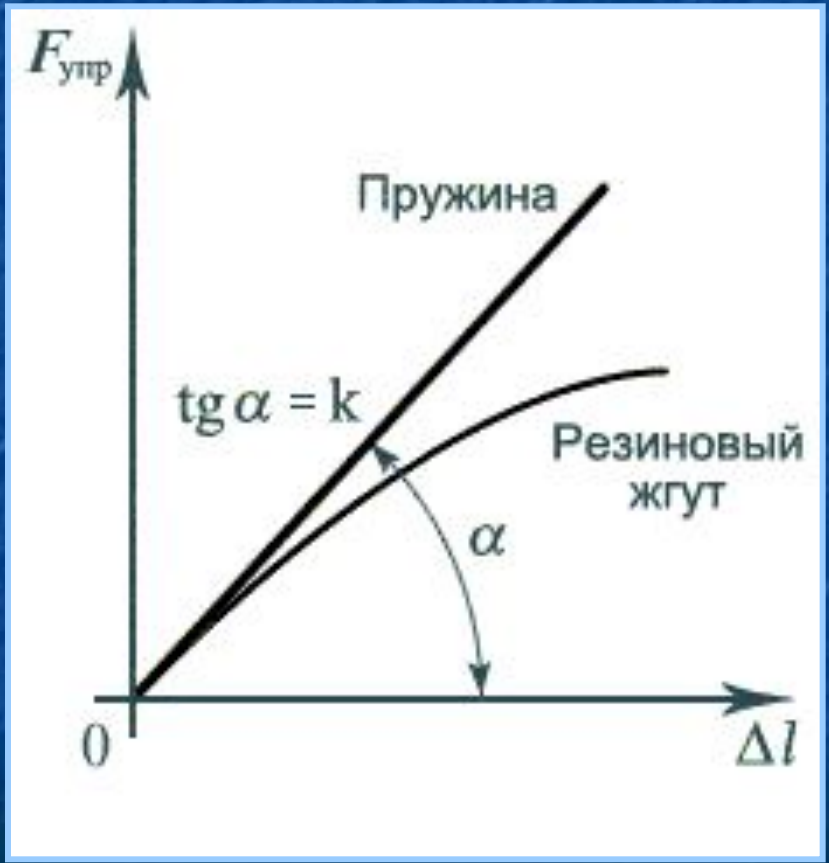

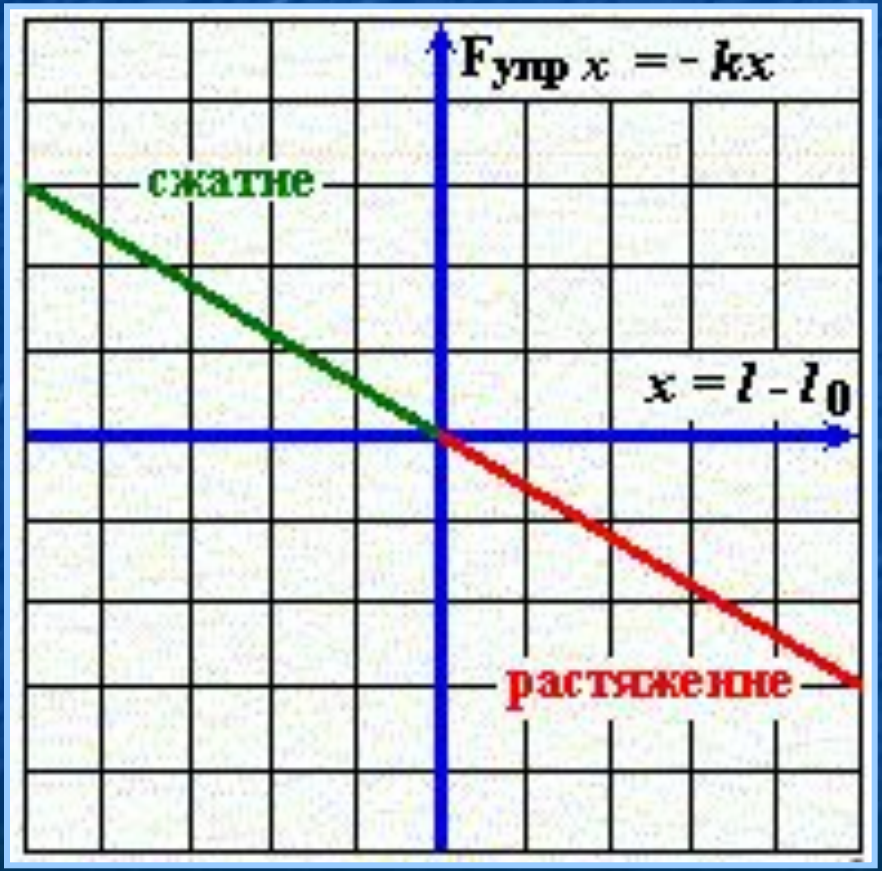

$tg\alpha = к = F_{упр} / \Delta l$ $tg\alpha = к = F_{упр} / x$

Определите жесткость пружины

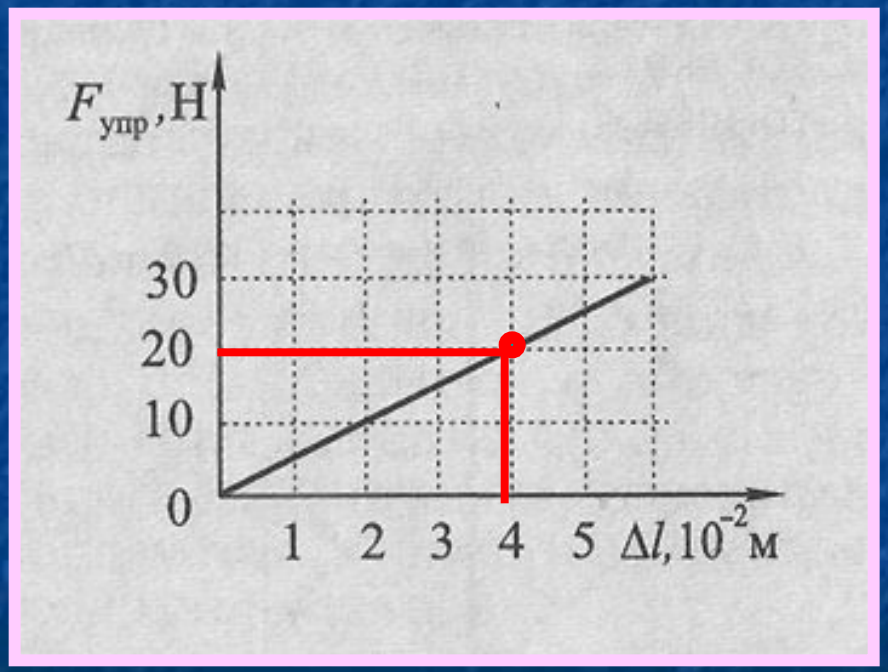

$$k = \frac{F_x}{|X|}$$

На графике отменим точку и опустим перпендикуляры на оси координат, запишем значения силы упругости F_x = 20 Н и абсолютного удлинения пружины Δ□ = 0,04 м и затем по формуле вычислим коэффициент жесткости

к = 20 Н/ 0,04 м = 500 Н/ м

Закон Гука для малых упругих деформаций

Сила упругости, возникающая при деформации тела, прямо пропорциональна его удлинению (сжатию) и направлена противоположно перемещению частиц тела при деформации

Закон Гука при изгибе

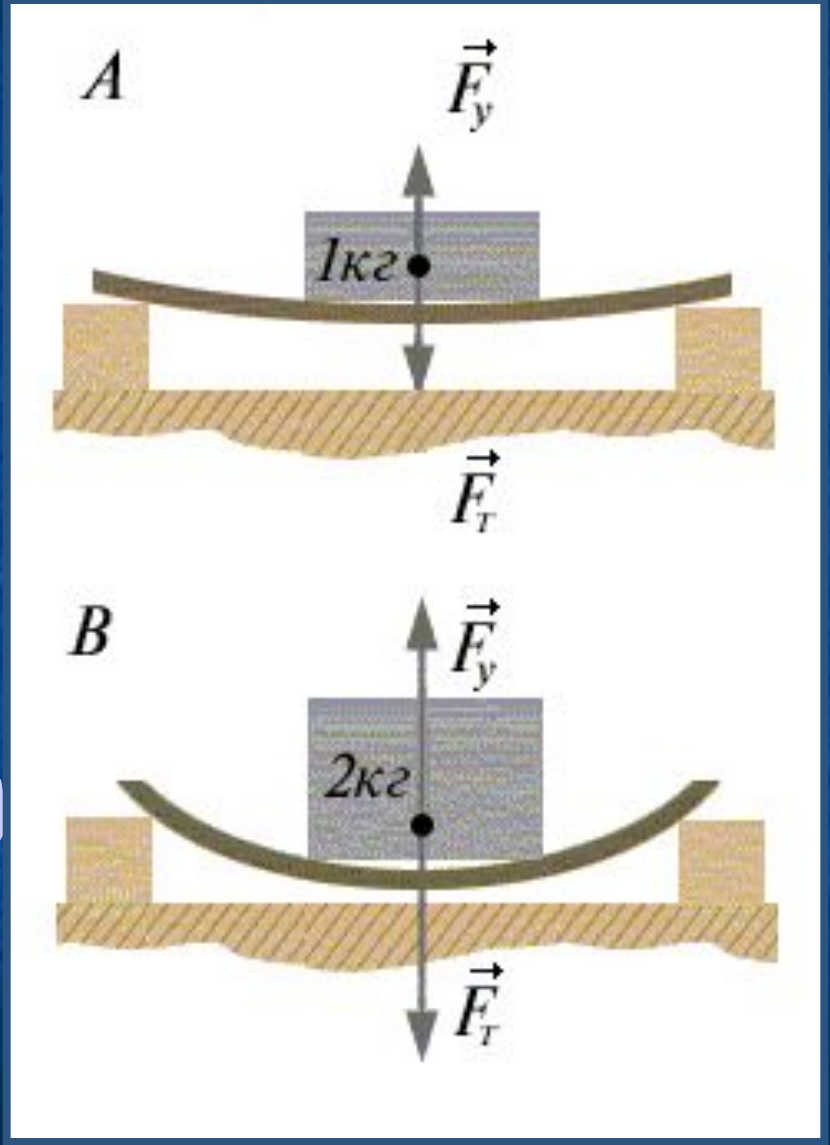

Закон Гука можно обобщить и на случай более сложной деформации, например, деформации изгиба:

сила упругости прямо пропорциональна прогибу стержня, концы которого лежат на двух опорах

направлению перемещения частиц при деформации

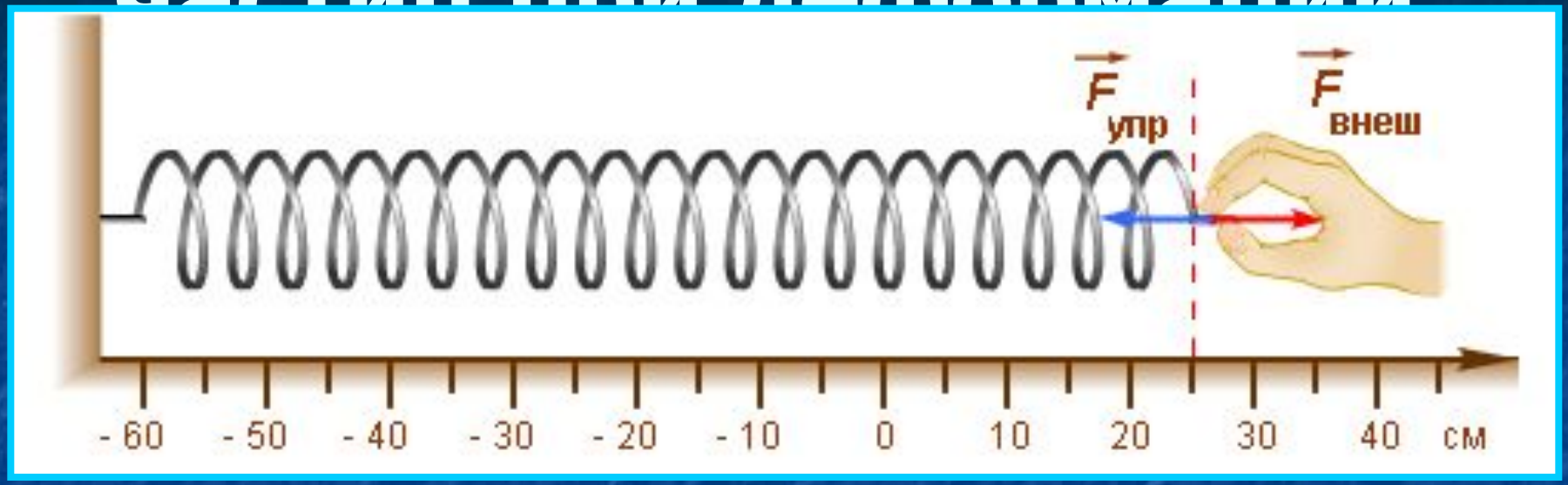

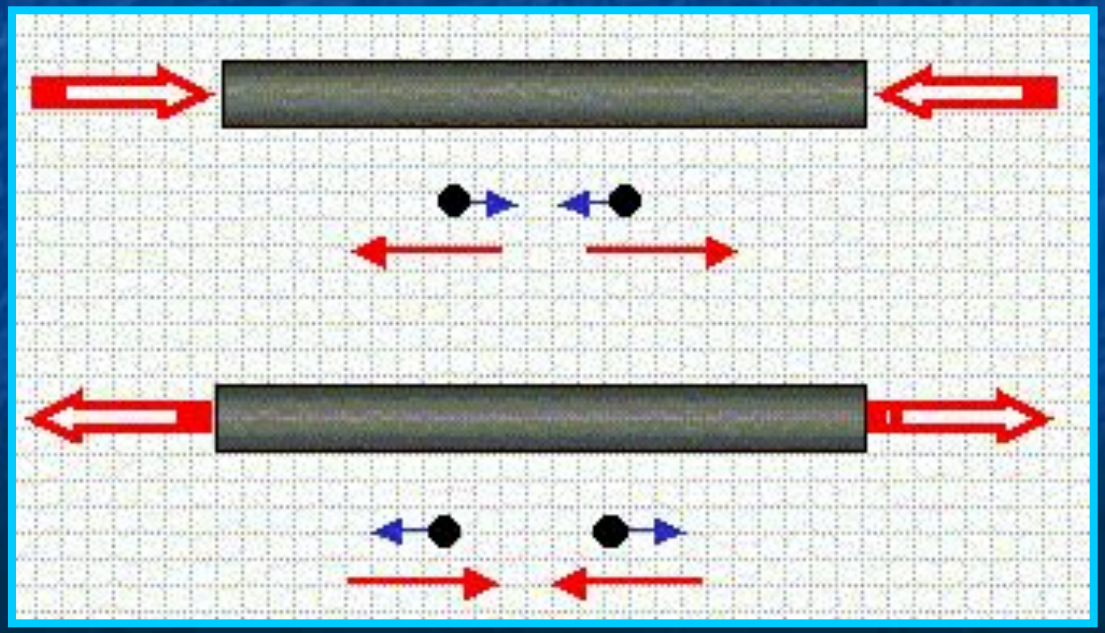

Примеры сил упругости

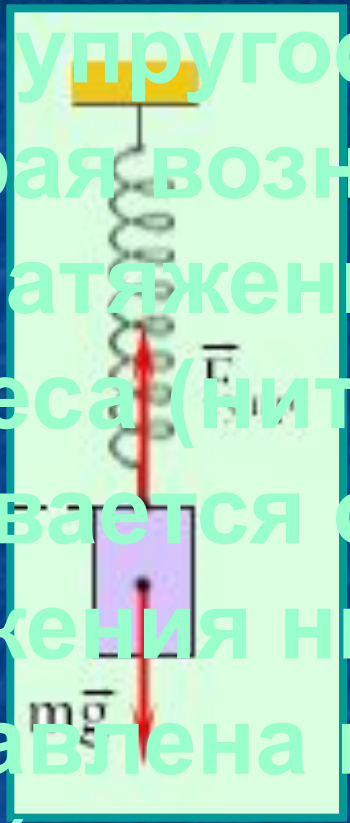

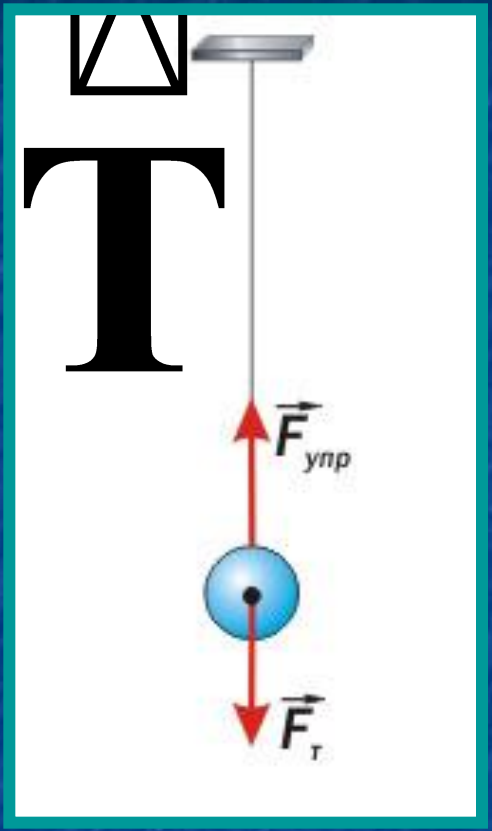

Сила упругости, которая возникает при натяжении подвеса (нити) называется силой натяжения нити и направлена вдоль нити (троса и т. п.)

Сила натяжения приложена в точке контакта

Примеры сил упругости

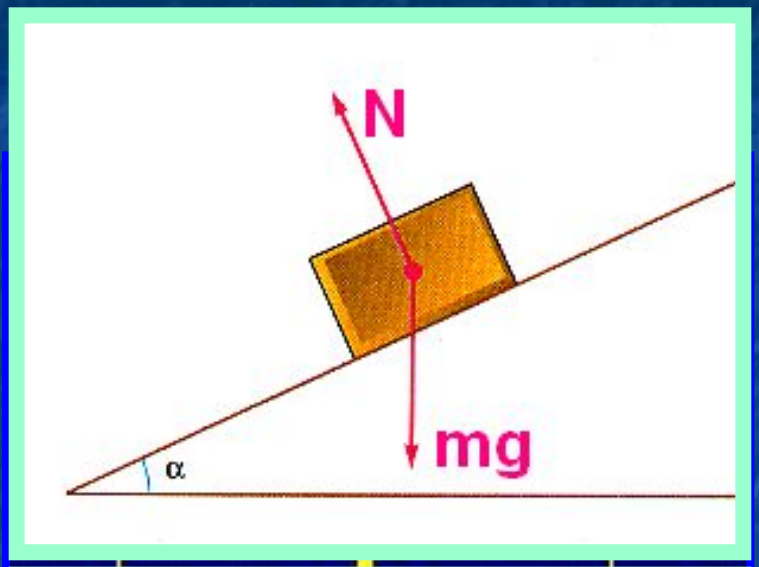

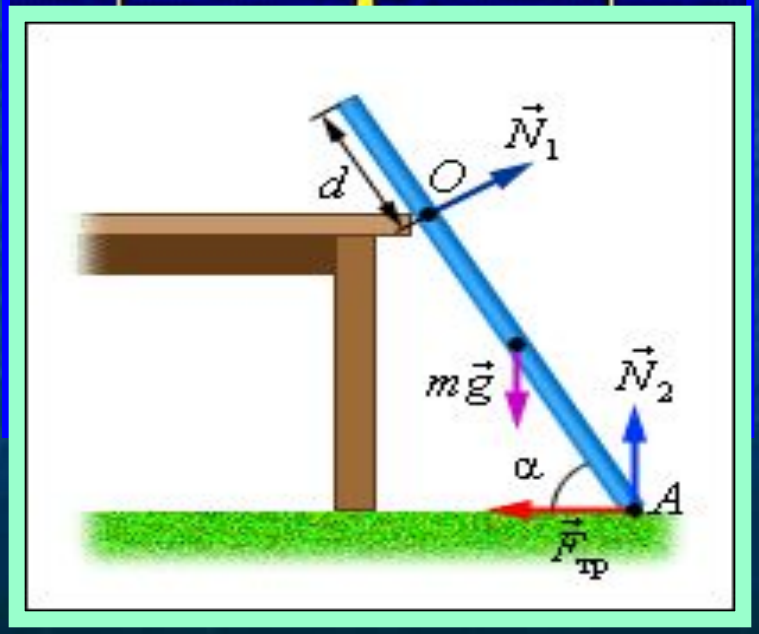

Сила упругости, которая возникает при действии опоры на тело, называется силой реакции опоры и направлена перпендикулярно поверхности соприкосновения тел

Динамометр

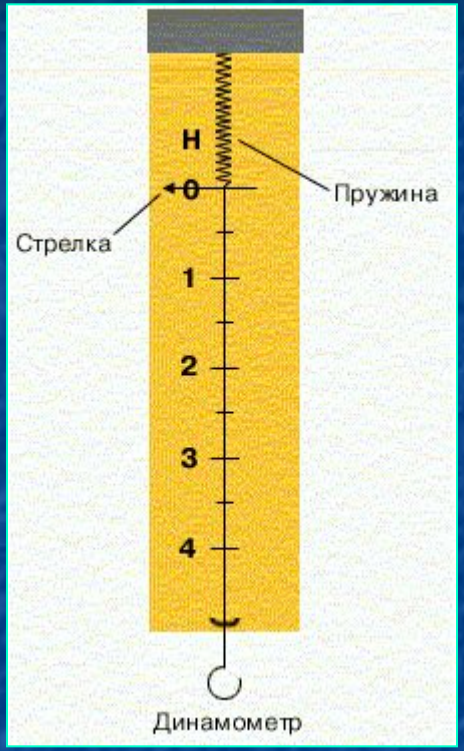

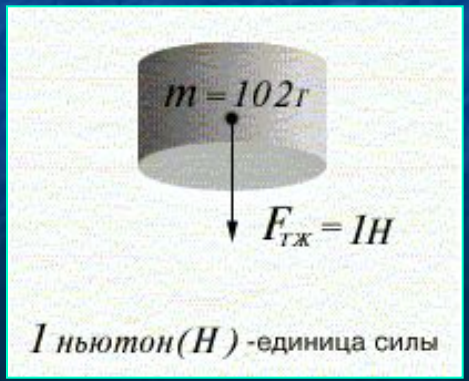

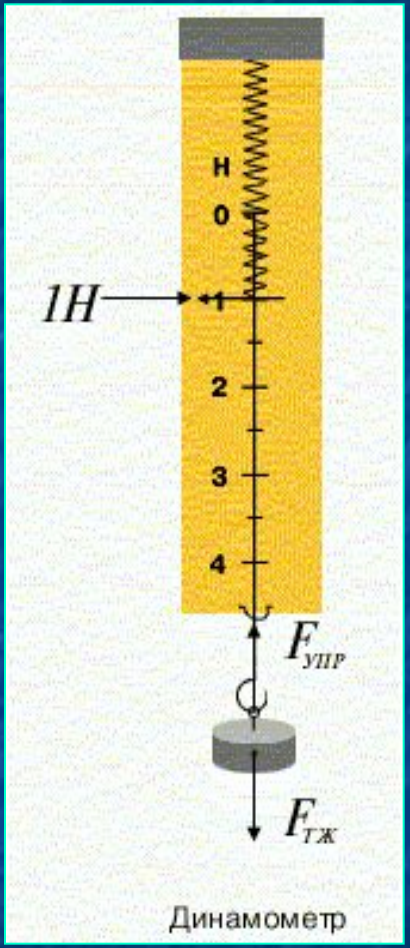

В пределах применимости закона Гука пружины способны сильно изменять свою длину. Поэтому их часто используют для измерения сил. Пружину, растяжение которой проградуировано в единицах силы, называют *динамометром*

Что показывает динамометр

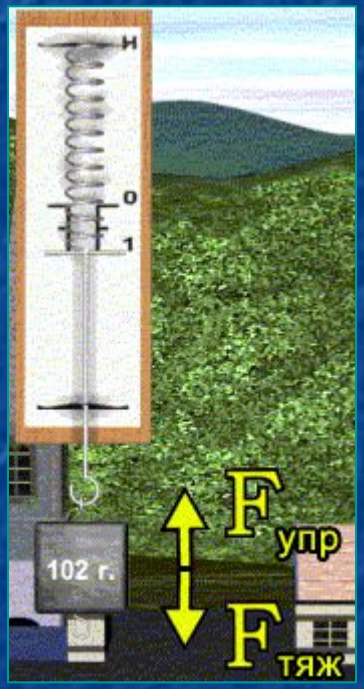

1 Н

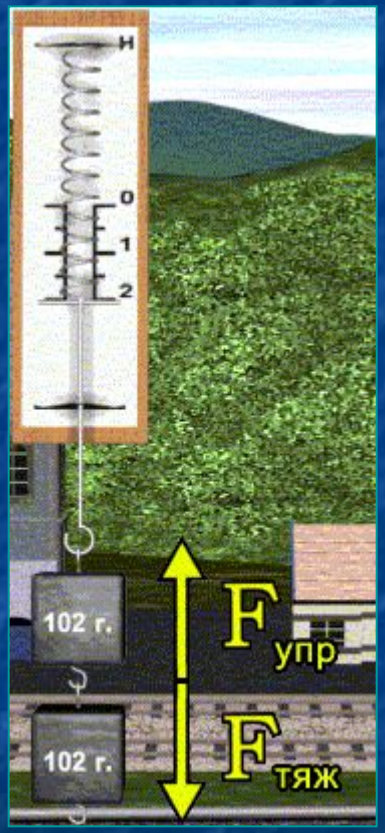

2 Н

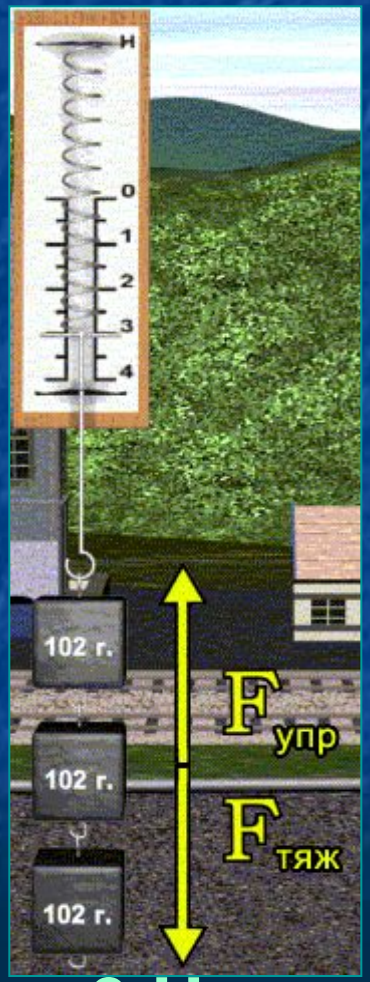

3 Н

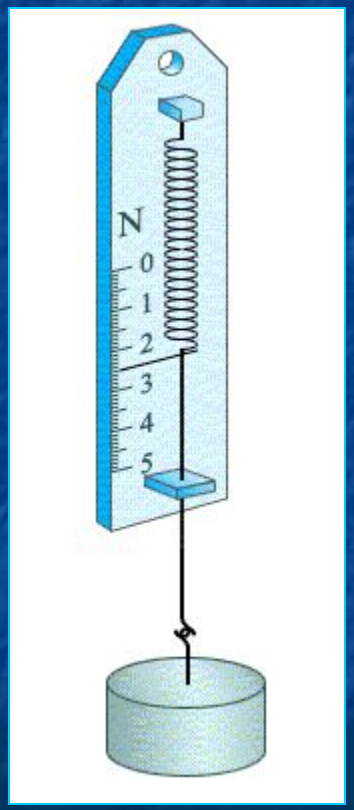

2,5 Н

Виды динамометров

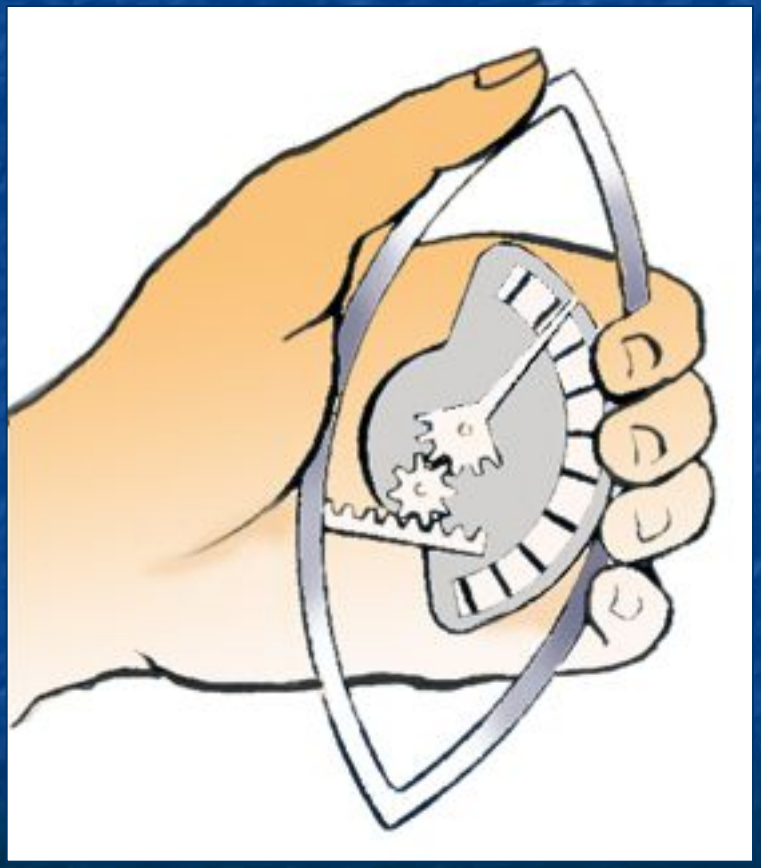

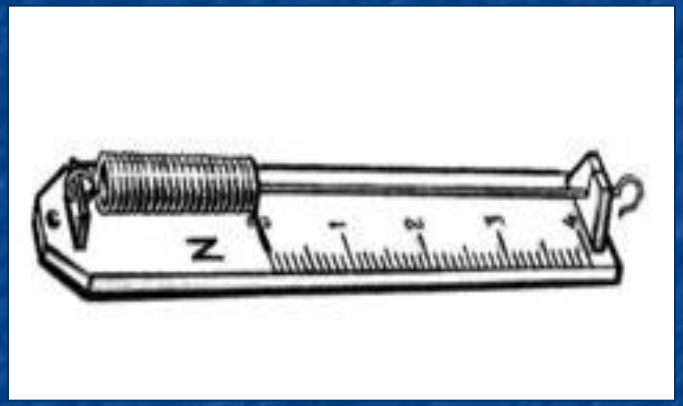

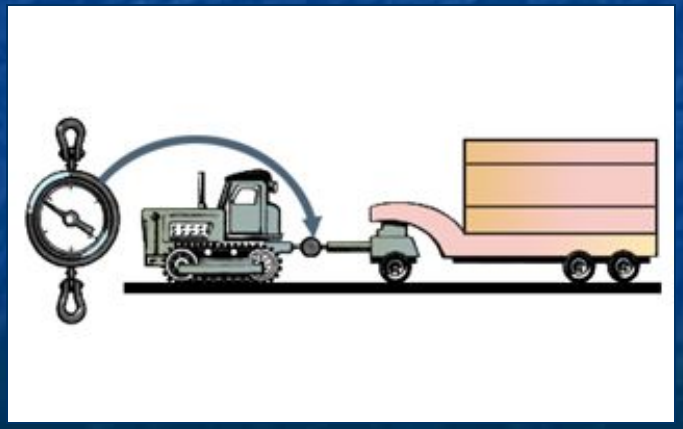

Итоги урока

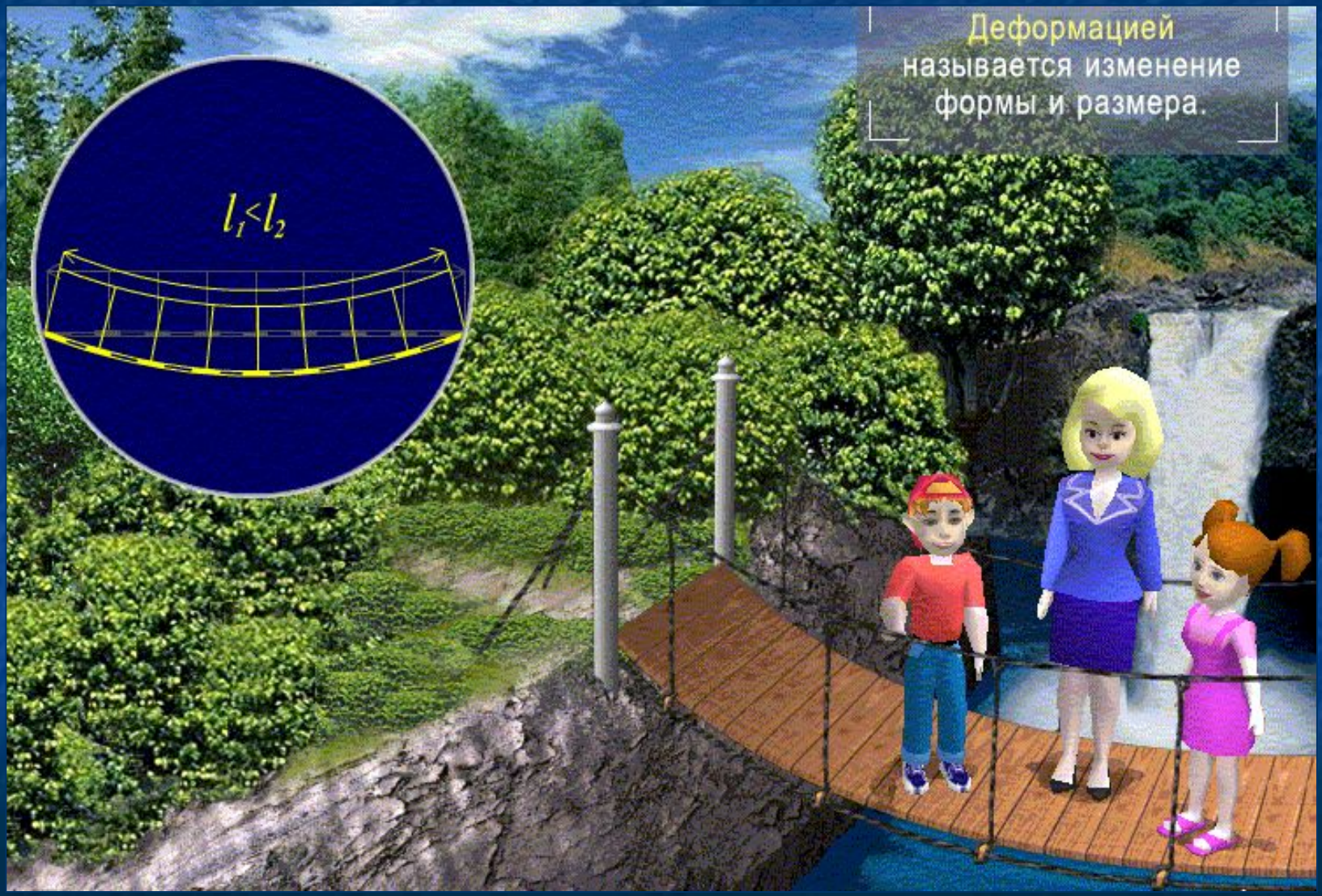

Виды деформаций

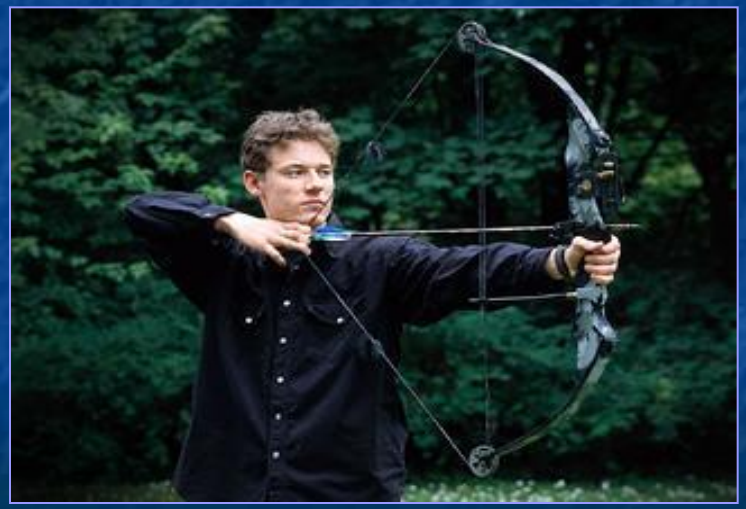

упругие

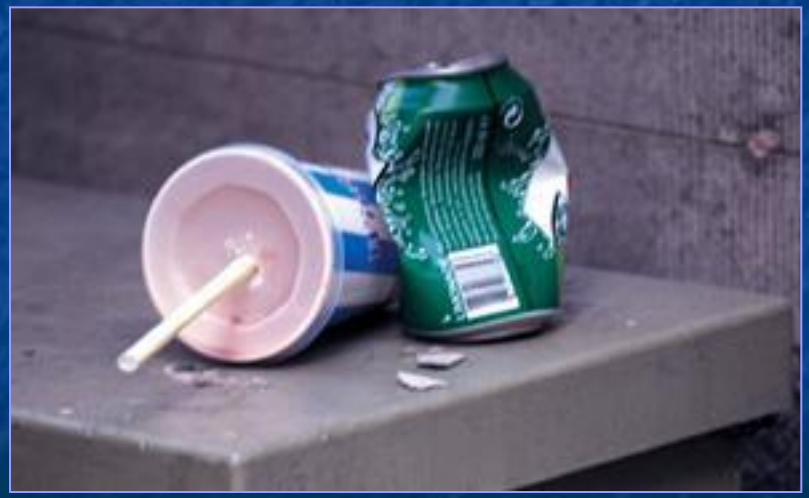

неупругие - пластические

Когда справедлив закон Гука?

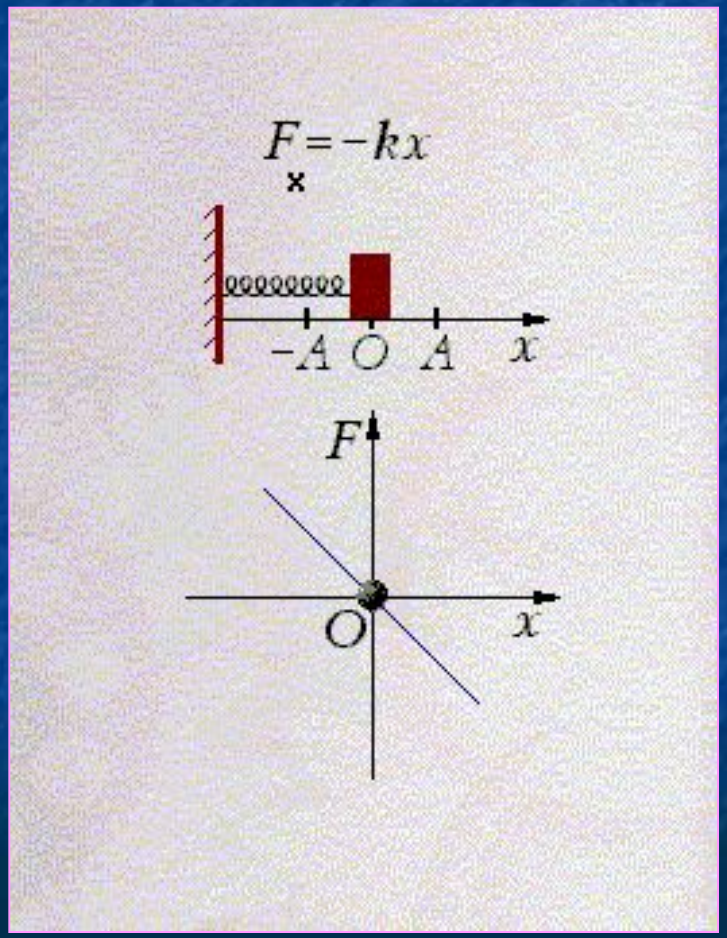

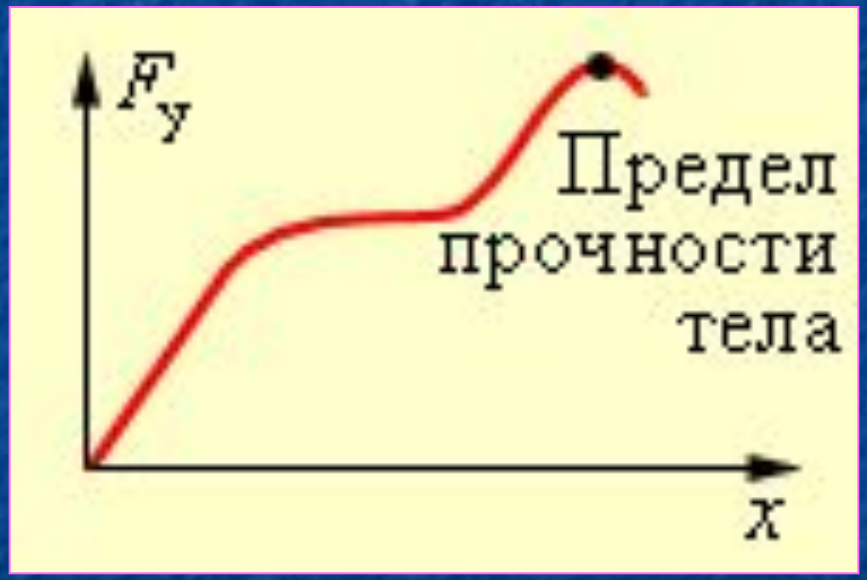

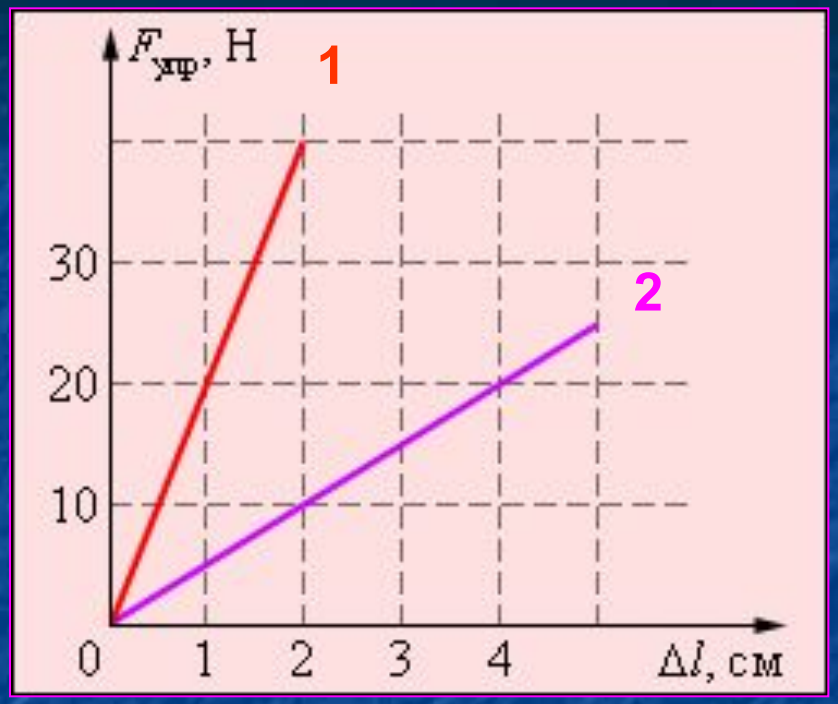

В какой пружине больше коэффициент жесткости? Чему они равны?

Ответ: $к_1 > к_2$;

$к_1$ = 2000 Н/кг, $к_2$ = 500 Н/кг

Решите задачу

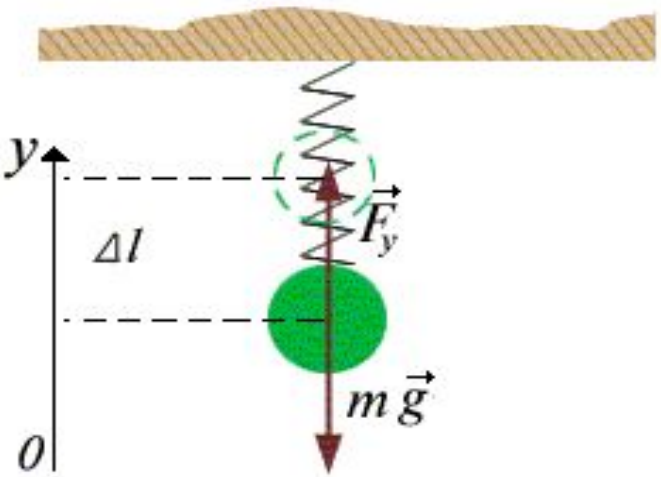

Тело массой 100г подвешено на пружине, которая вследствие этого удлинилась на 10см.
Определить жесткость пружины.

$m = 100г$

$\Delta l = 10см$

$k - ?$

Уравнение второго закона Ньютона в проекции на ось ОУ

$$F_y - mg = 0$$

$$k\Delta l = mg$$

$$k = \frac{mg}{\Delta l}$$

$$k = \frac{0.1кг \cdot 9.8м/с^2}{0.1м} = 9.8Н/м$$

Ответ: жесткость пружины равна 9,8 Н/м

Виды силы упругости

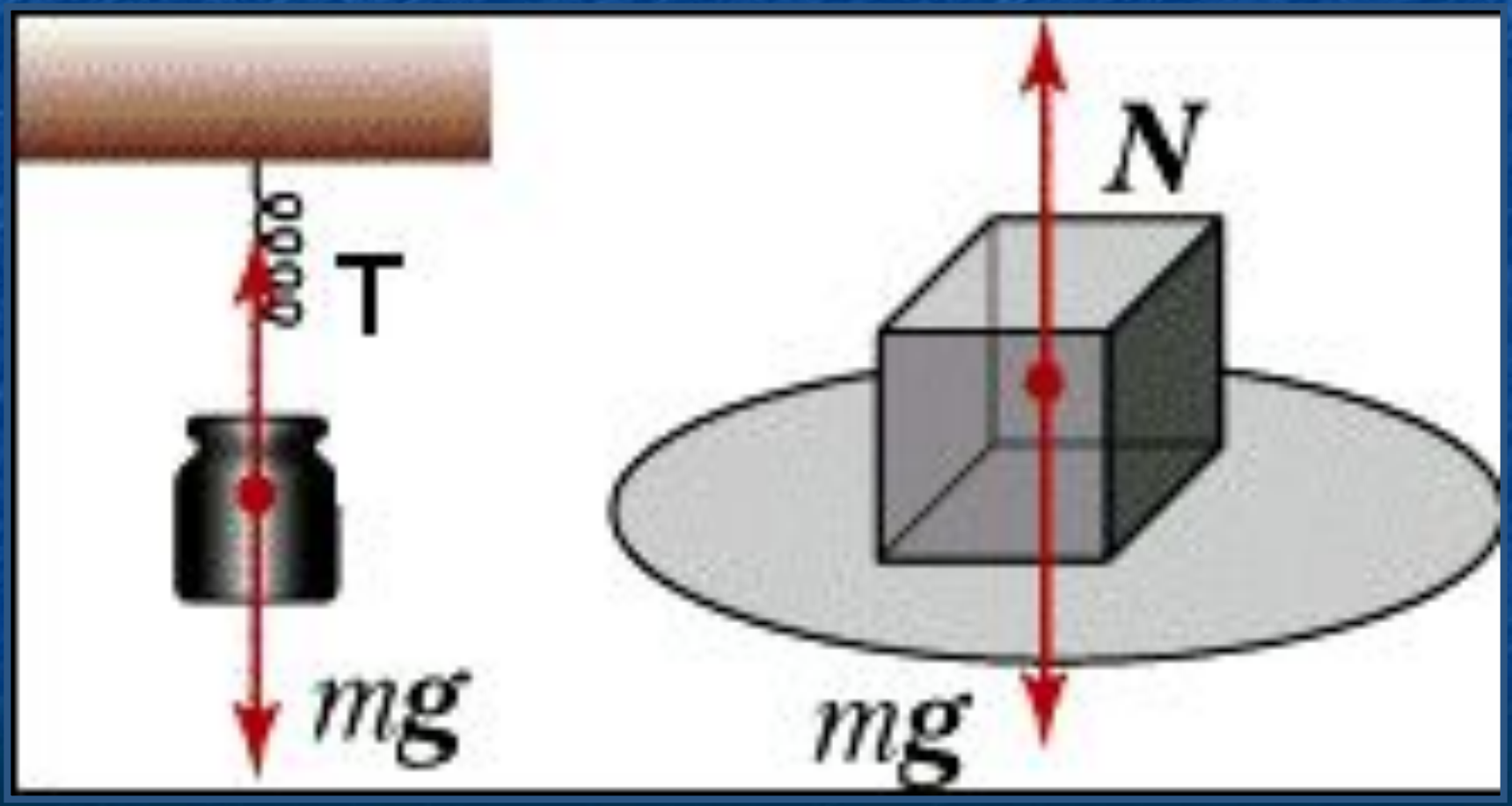

Какие деформации изображены?

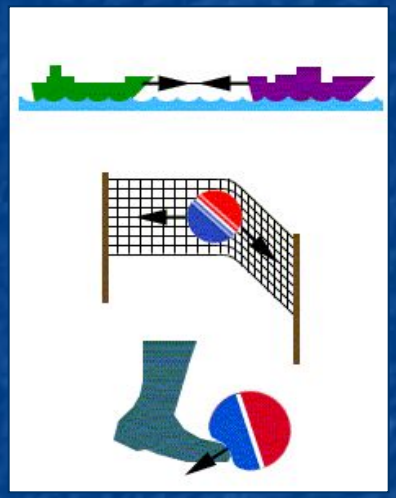

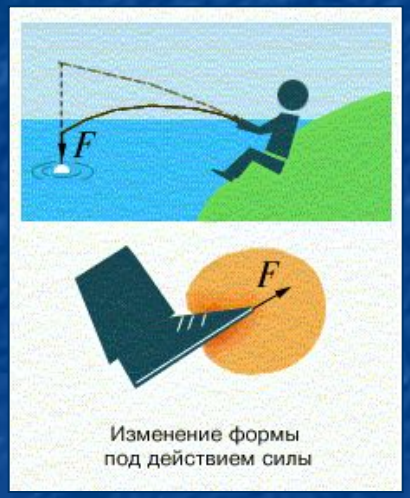

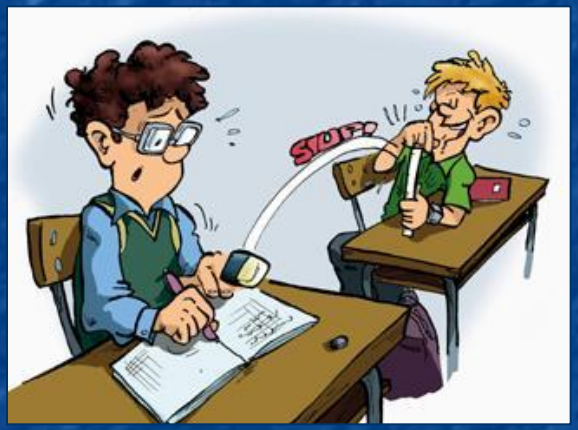

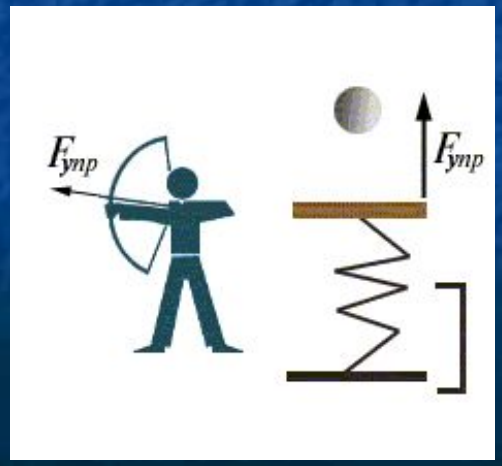

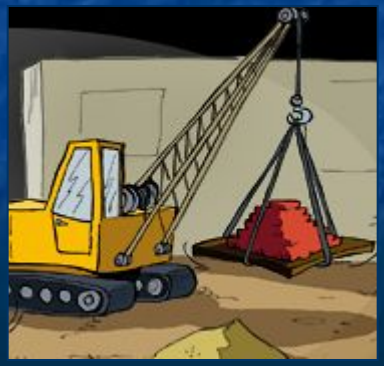

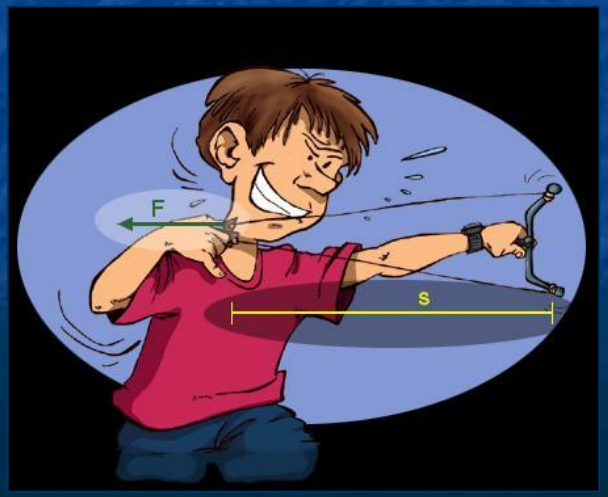

Деформации в жизни

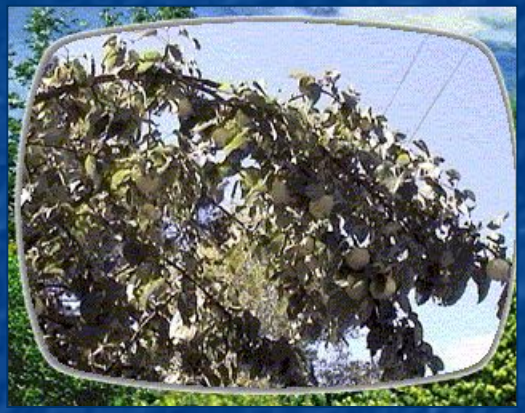

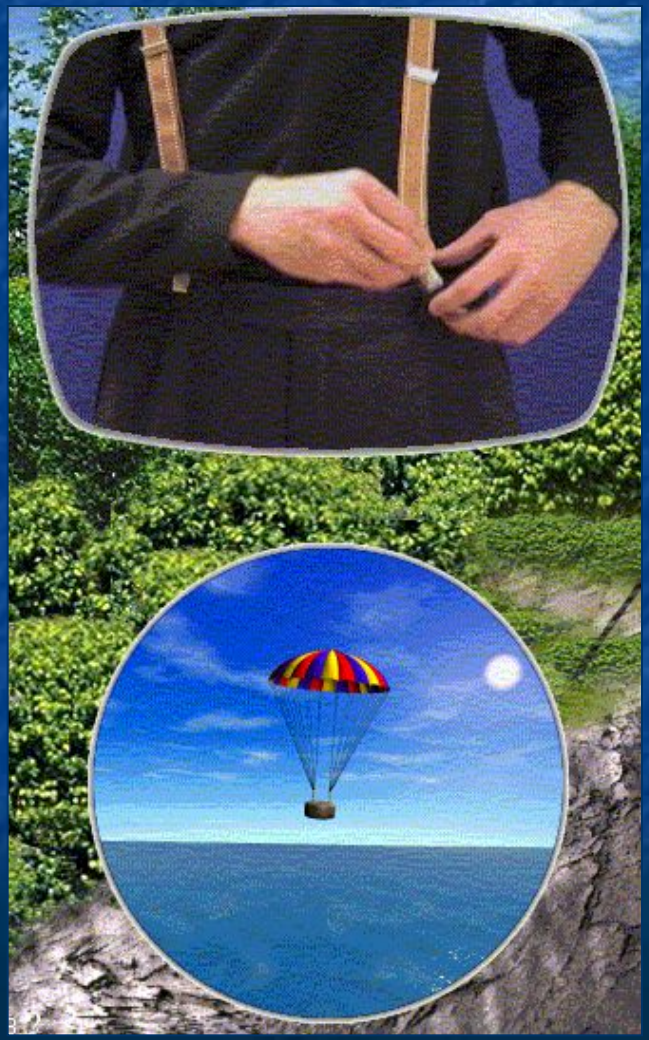

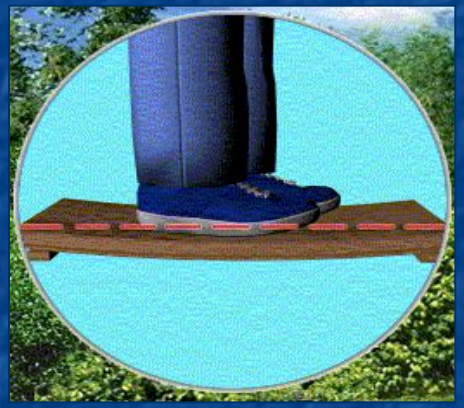

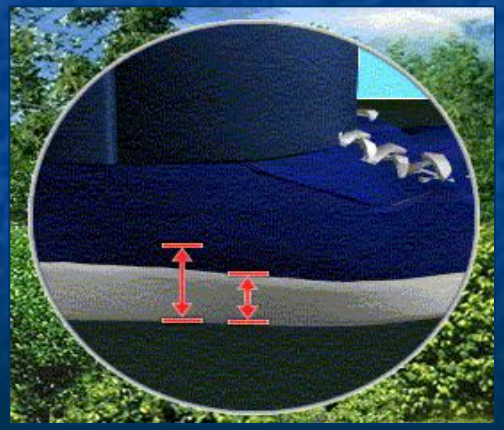

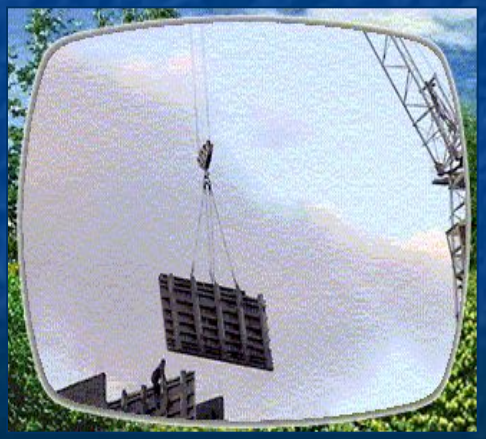

Деформации в жизни

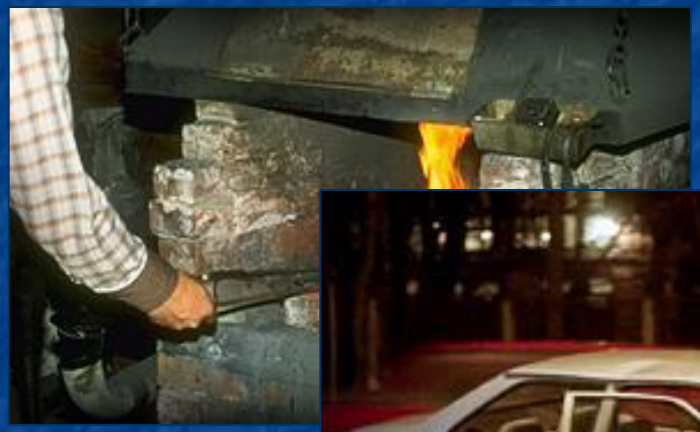

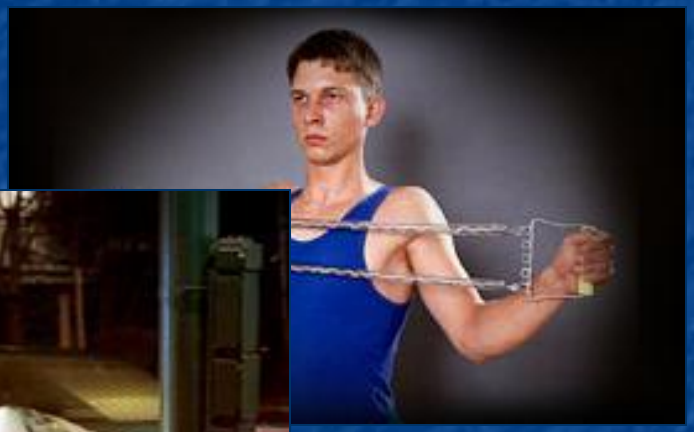

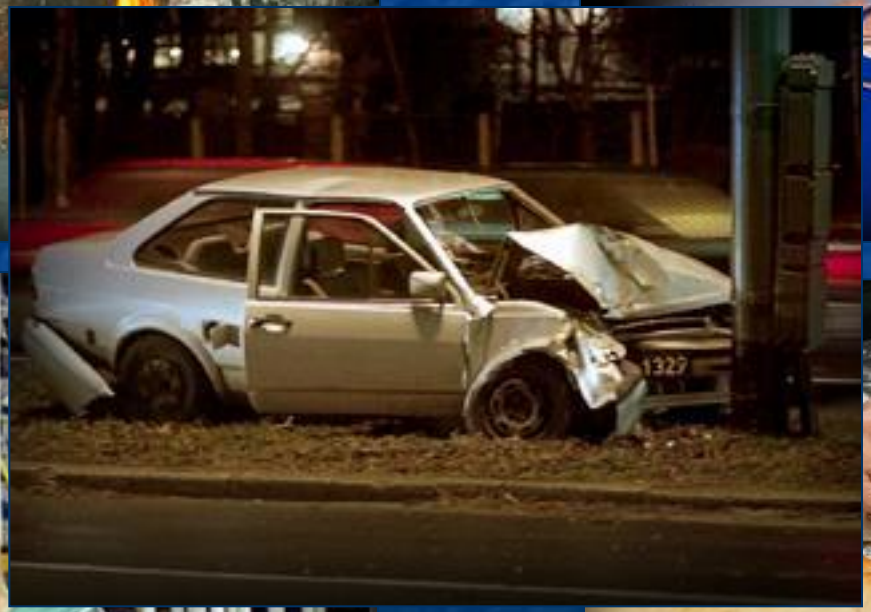

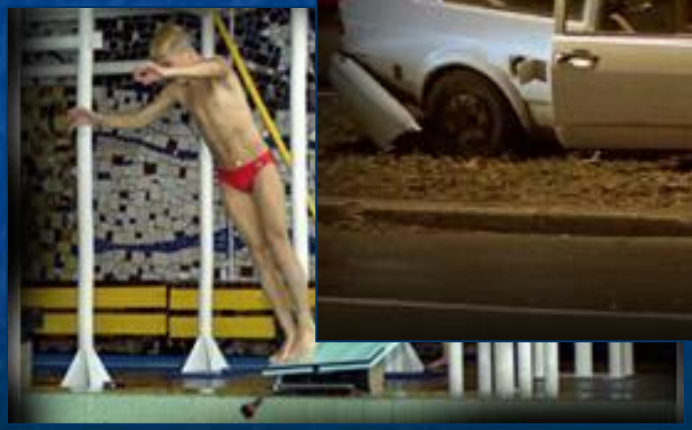

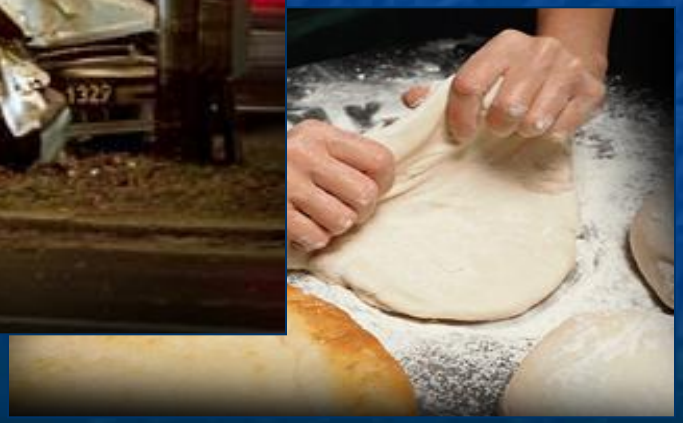