30.11.2012

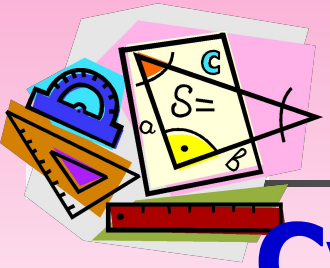

Сумма углов треугольника

Урок геометрии в 8 классе
ГБС(К)ОУ № 115 г. Самара
Учитель математики:
Никитенко Ольга Александровна

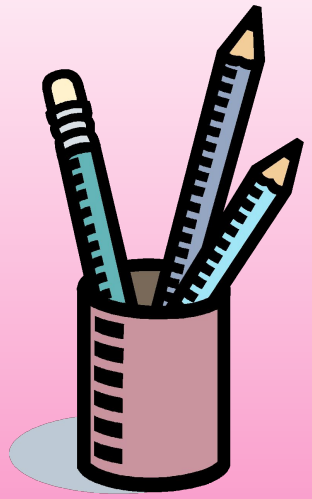

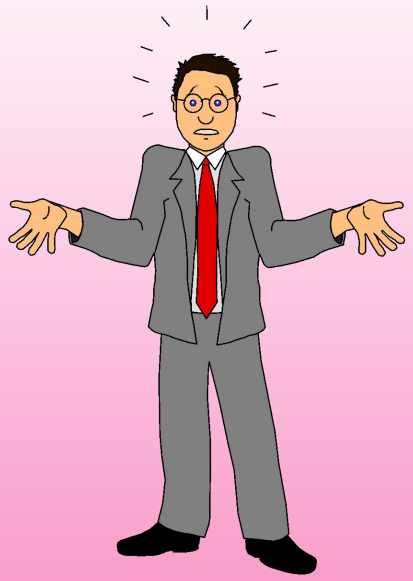

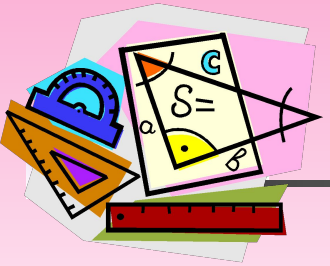

Цели урока:

- Изучить утверждение о сумме углов треугольника и формировать навык его использования при нахождении неизвестных углов треугольника.

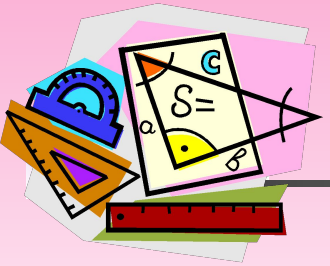

Треугольник

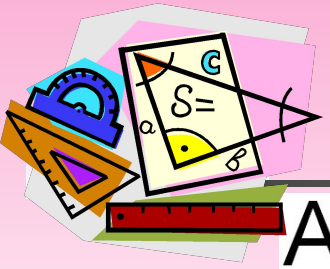

три угла

Какие бывают углы?

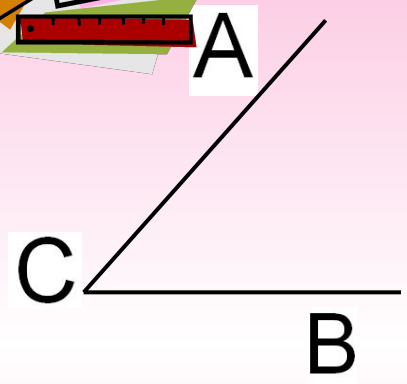

∠ ACB – острый (<90°)
(∠C, ∠BCA)

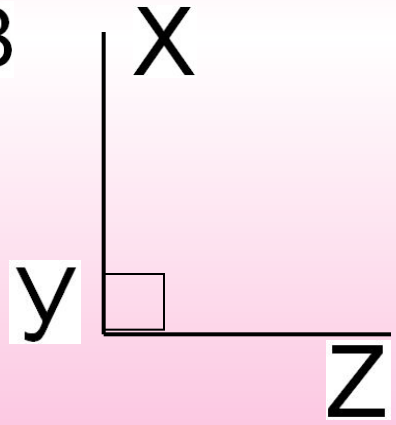

∠XYZ – прямой (=90°)

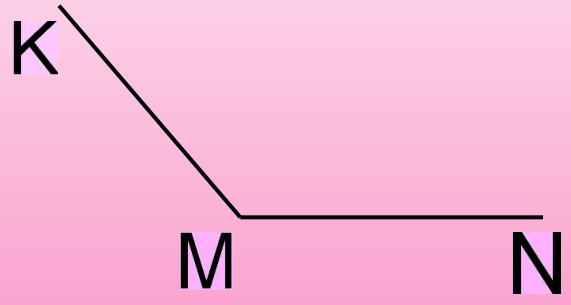

∠KNM – тупой (>90° и <180°)

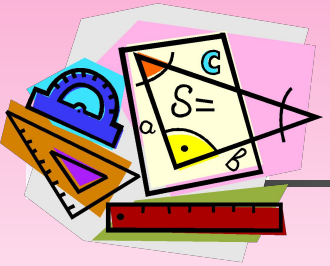

Транспортир –

инструмент для постороения и измерения углов

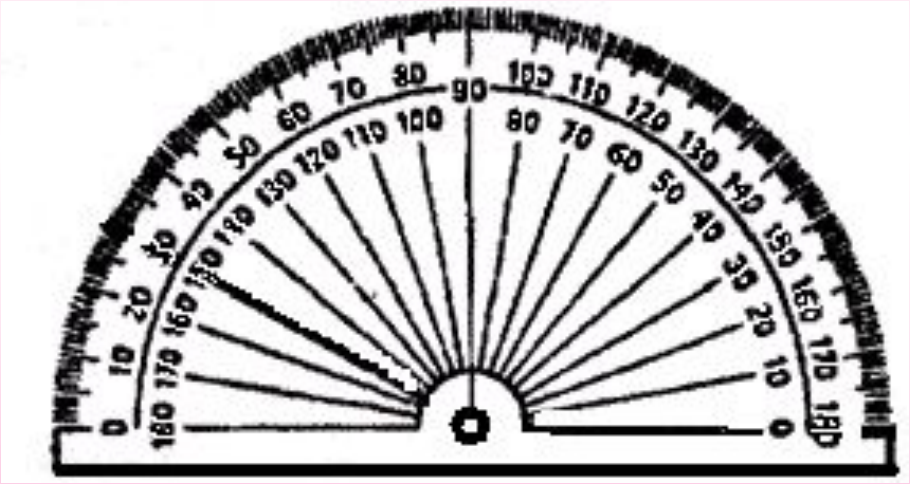

transporto (лат.) «переношу»

Алгоритм измерения углов с помощью транспортира

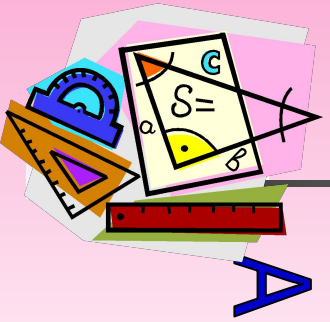

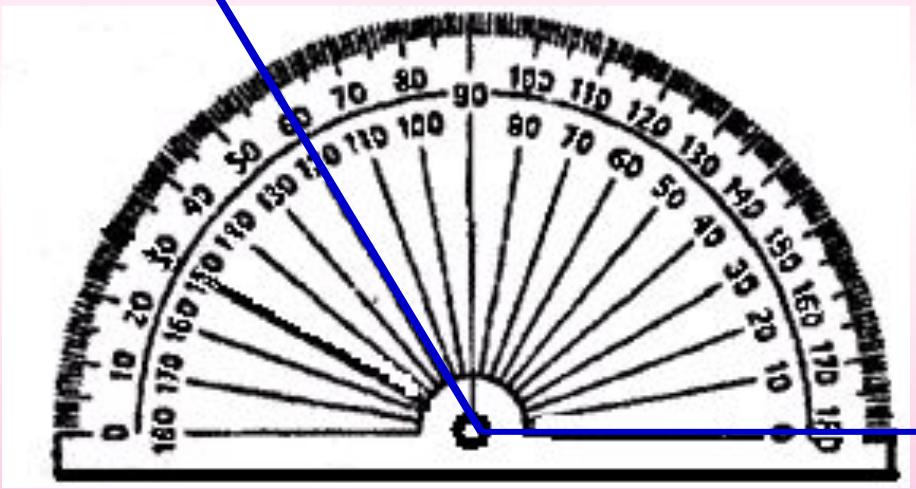

- – Совместите центр транспортира с вершиной угла и стороной угла так, чтобы луч прошел через метку на транспортире 0° (180°).
- – Определите, через какую отметку на транспортире проходит второй луч. (Правильно выберите числовой ряд!)
- – Измерьте угол. Если транспортир наложен на угол, то нужно воспользоваться рядом чисел, начинающихся с 0°.

∠ACB=120 °

Виды треугольников по величине углов

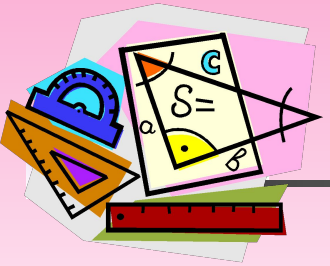

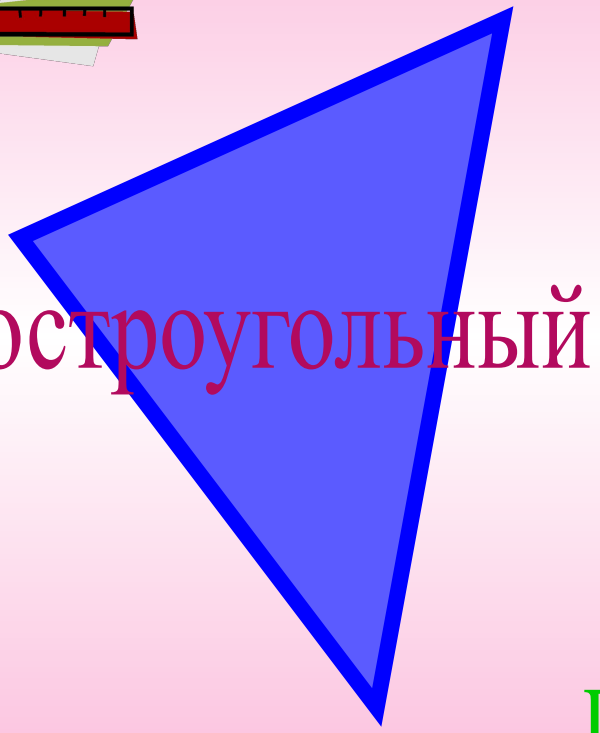

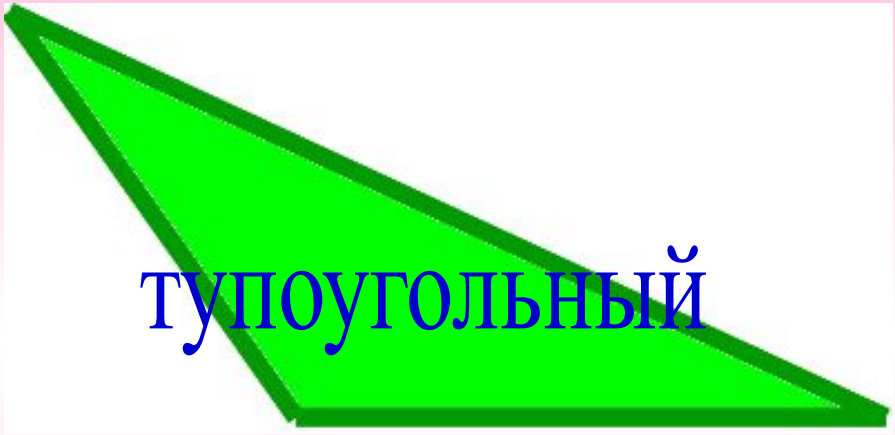

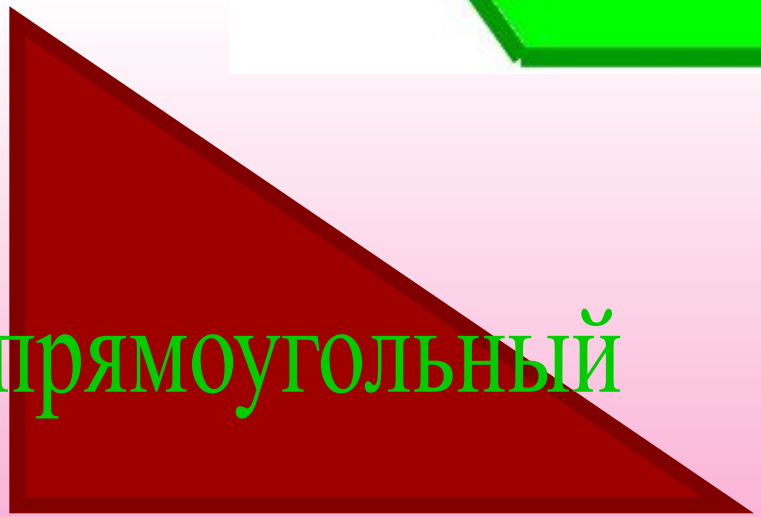

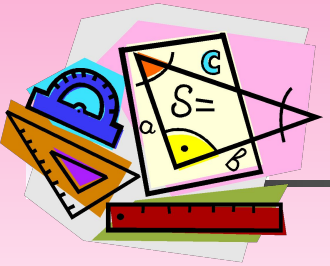

Чему равна сумма углов треугольника?

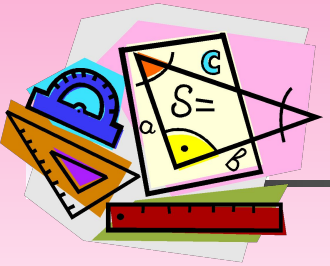

С помощью транспортира измерьте величину каждого угла и вычислите сумму всех углов треугольника

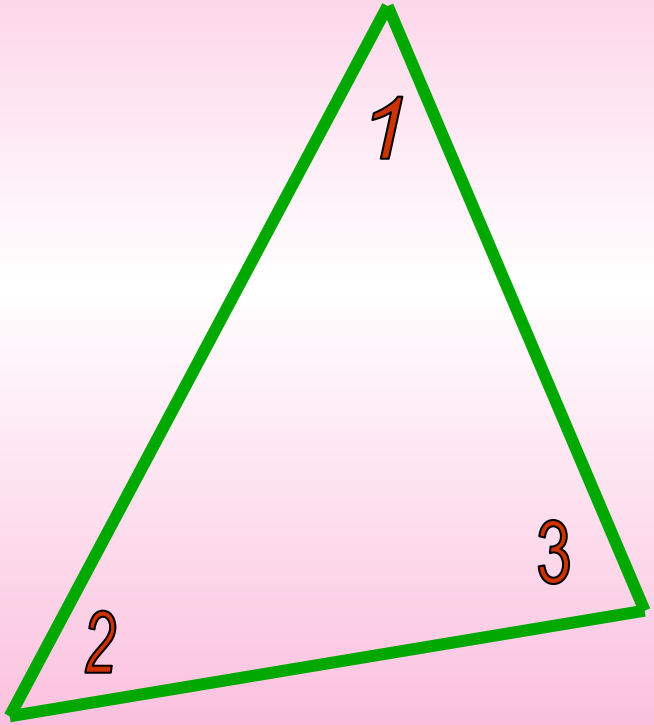

$\angle 1=$

$\angle 2=$

$\angle 3=$

$\angle 1+\angle 2+\angle 3=\ldots=180°$

Исследование

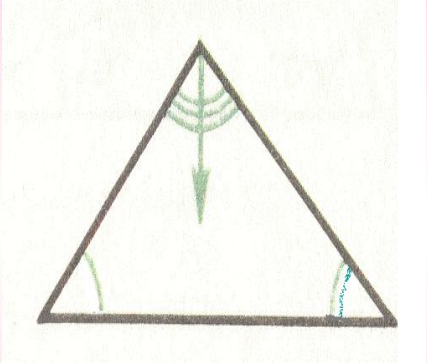
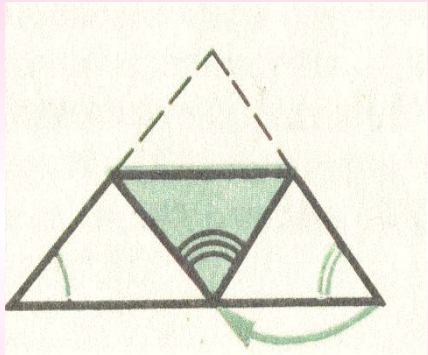
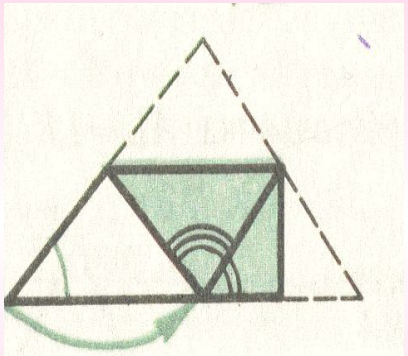
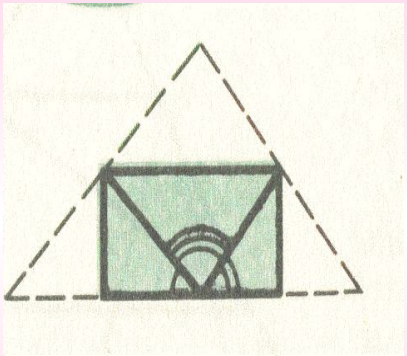

- **Вырежь из бумаги произвольный треугольник и выполни его перегибания, как показано на рисунке.**

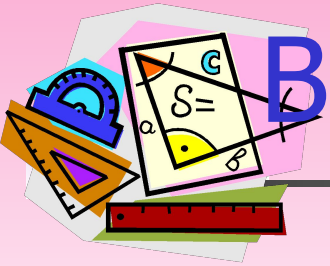

- **Чему равна сумма углов треугольника?**
- **- развернутому углу, т.е. 180°**

Вывод:

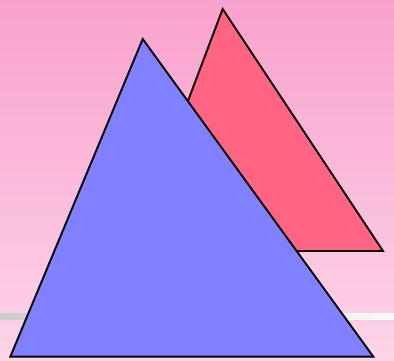

- **Сумма углов треугольника равна 180°**

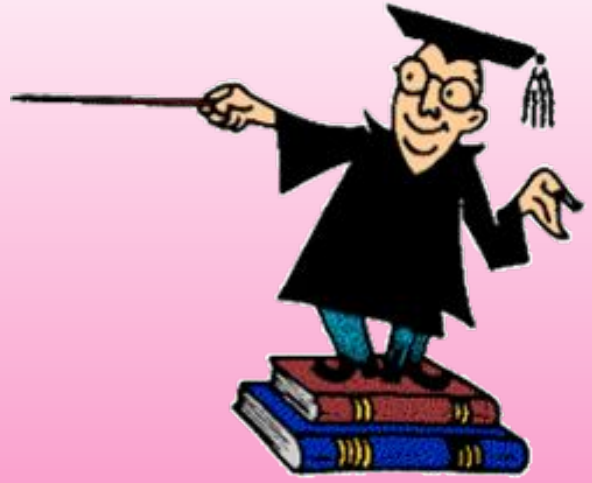

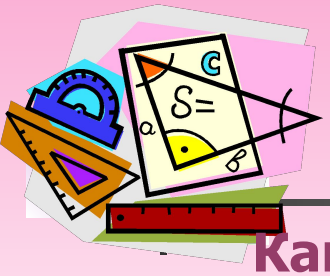

Ответьте на вопросы

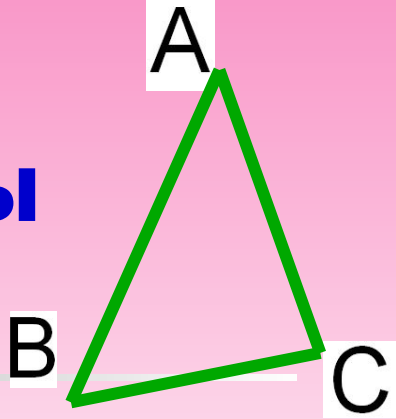

Как найти угол А, если известны углы В и С?

Как найти один из углов треугольника, если известны два других?

Можно ли найти неизвестный угол треугольника, если дан только один угол?

Могут ли в треугольнике быть два прямых угла?

А два тупых угла?

Может ли угол при вершине равнобедренного треугольника быть тупым?

А углы при при основании?

Как найти угол при основании равнобедренного треугольника, если известен угол при вершине?

А как найти угол при вершине равнобедренного треугольника, если известен угол при основании?

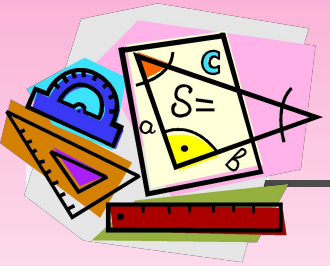

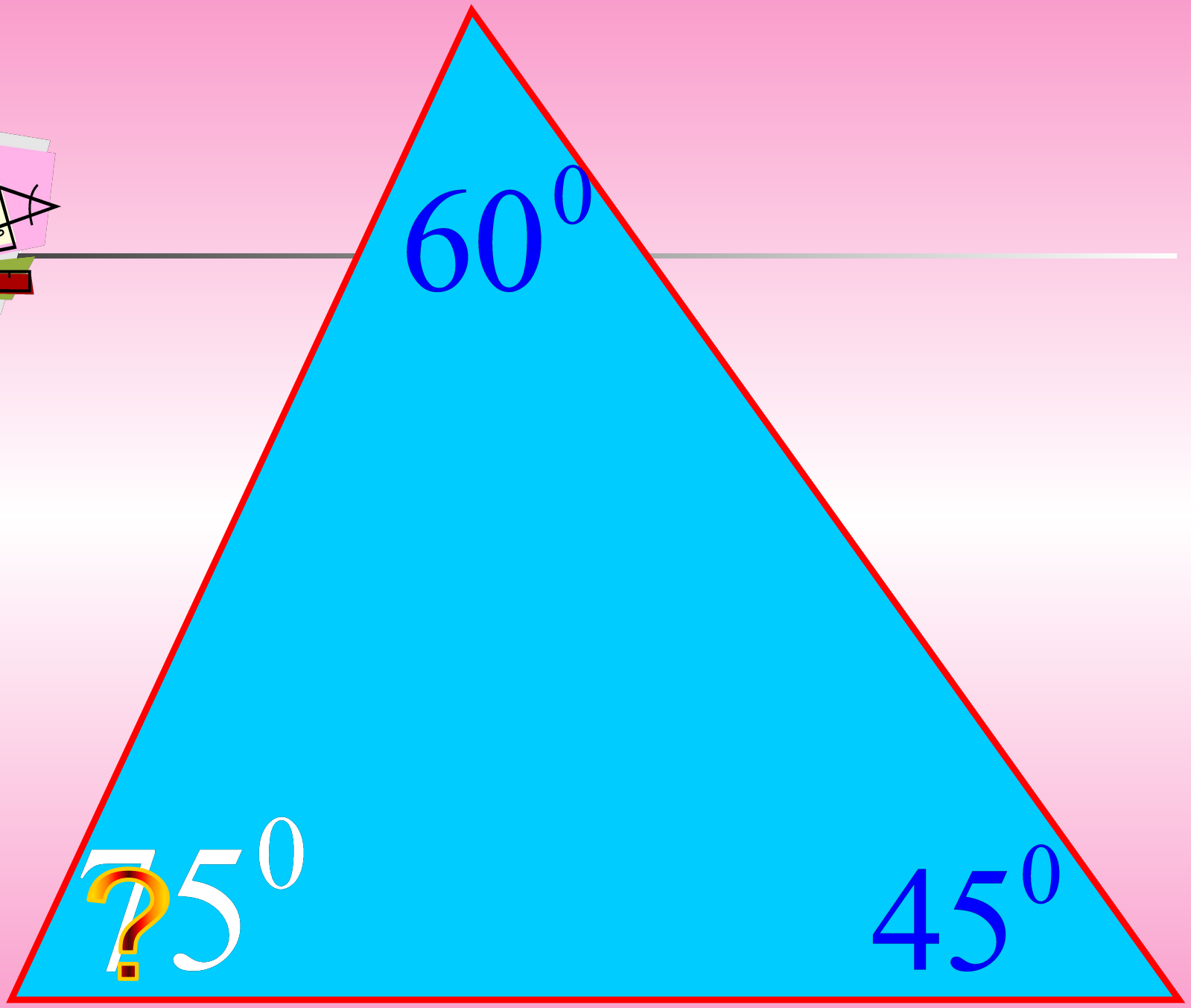
60⁰
75⁰
?
45⁰

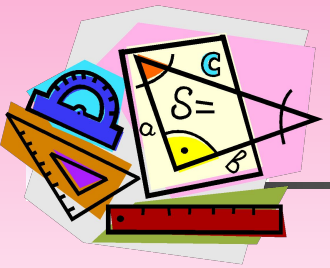

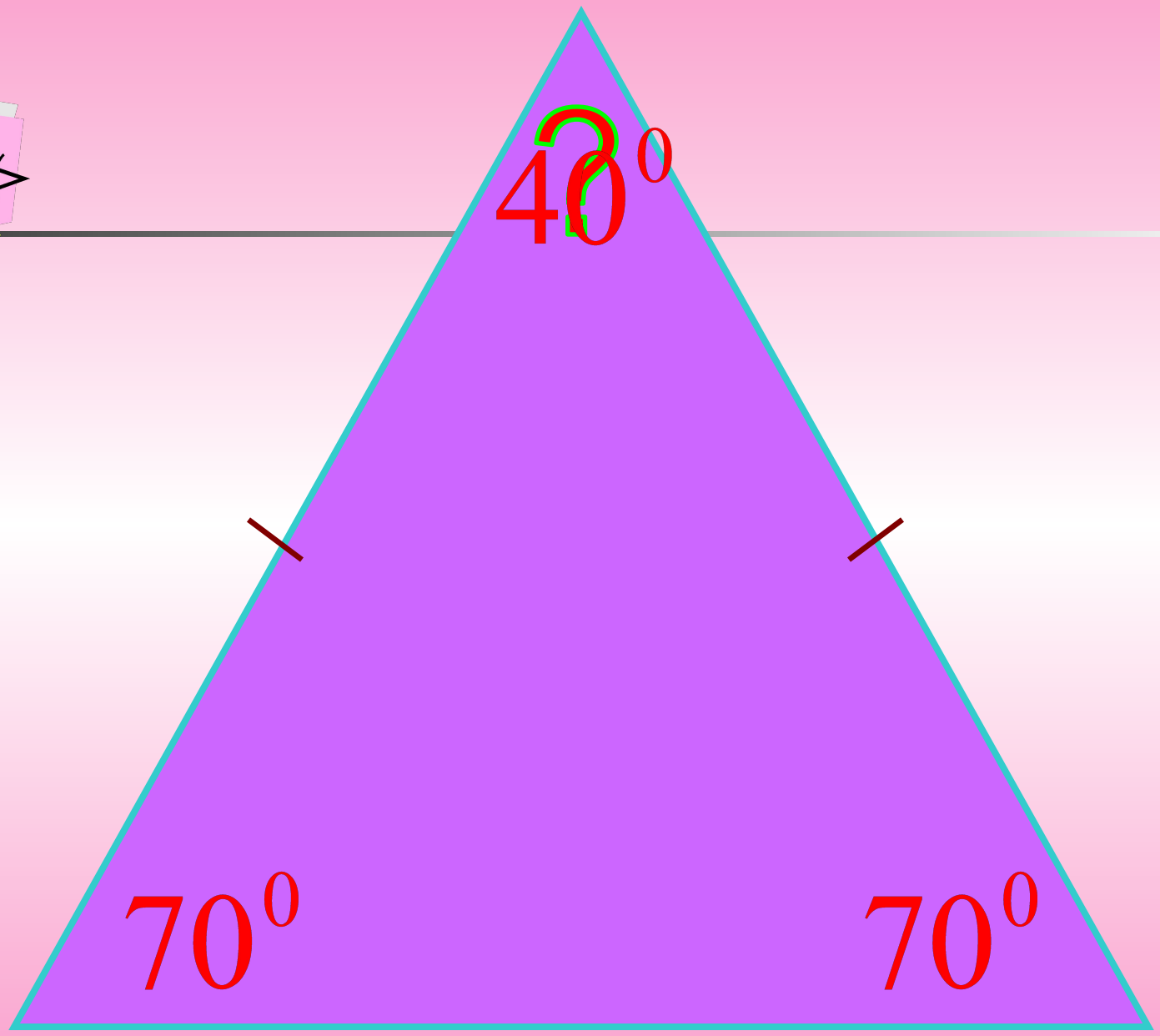
40⁰
70⁰
70⁰

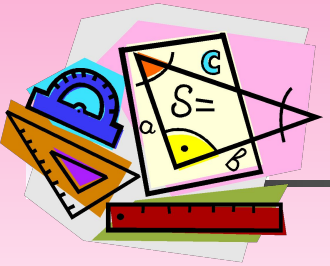

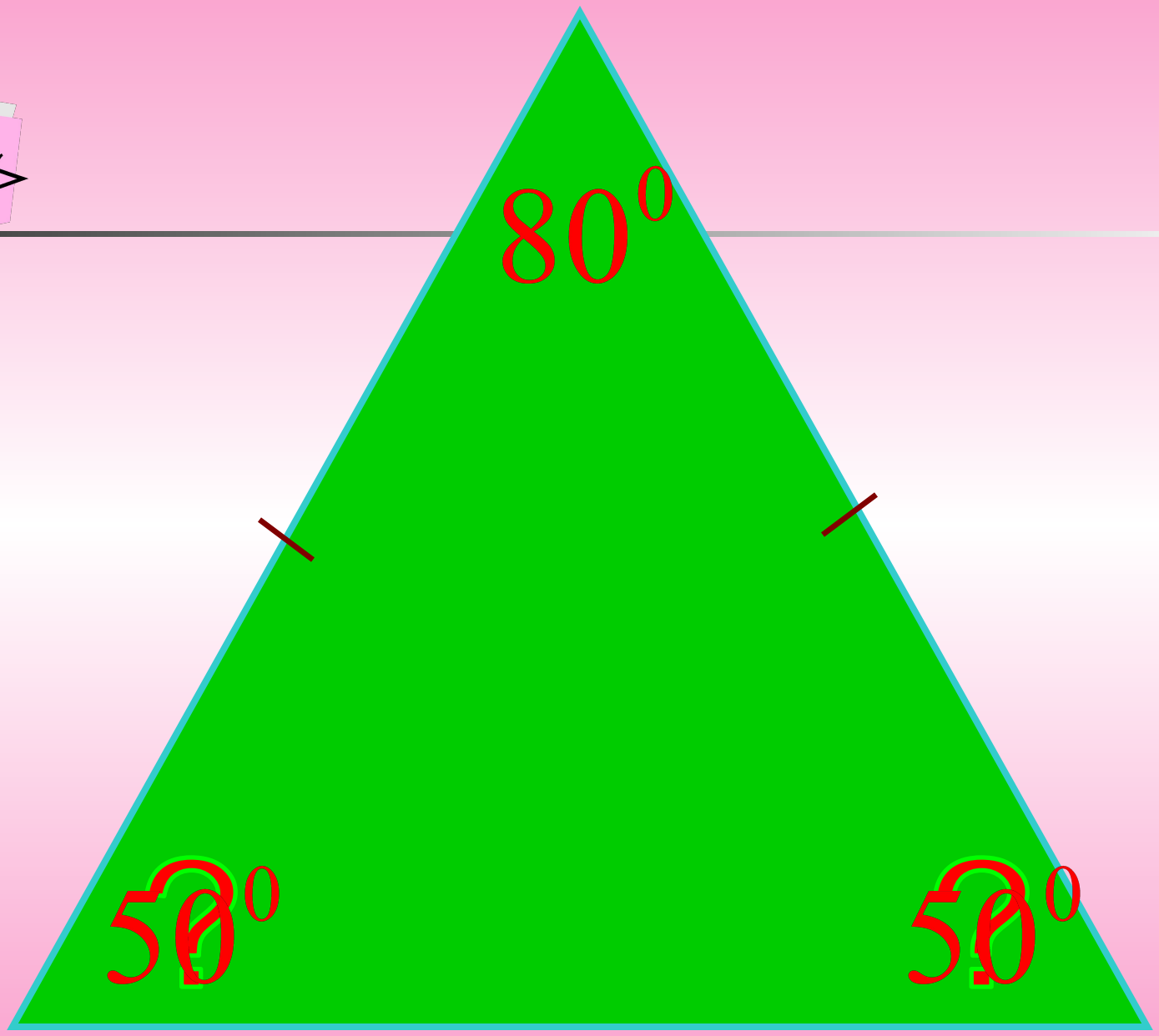
80⁰
50⁰
50⁰

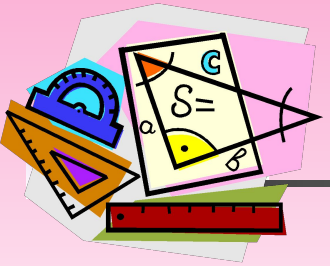
S=

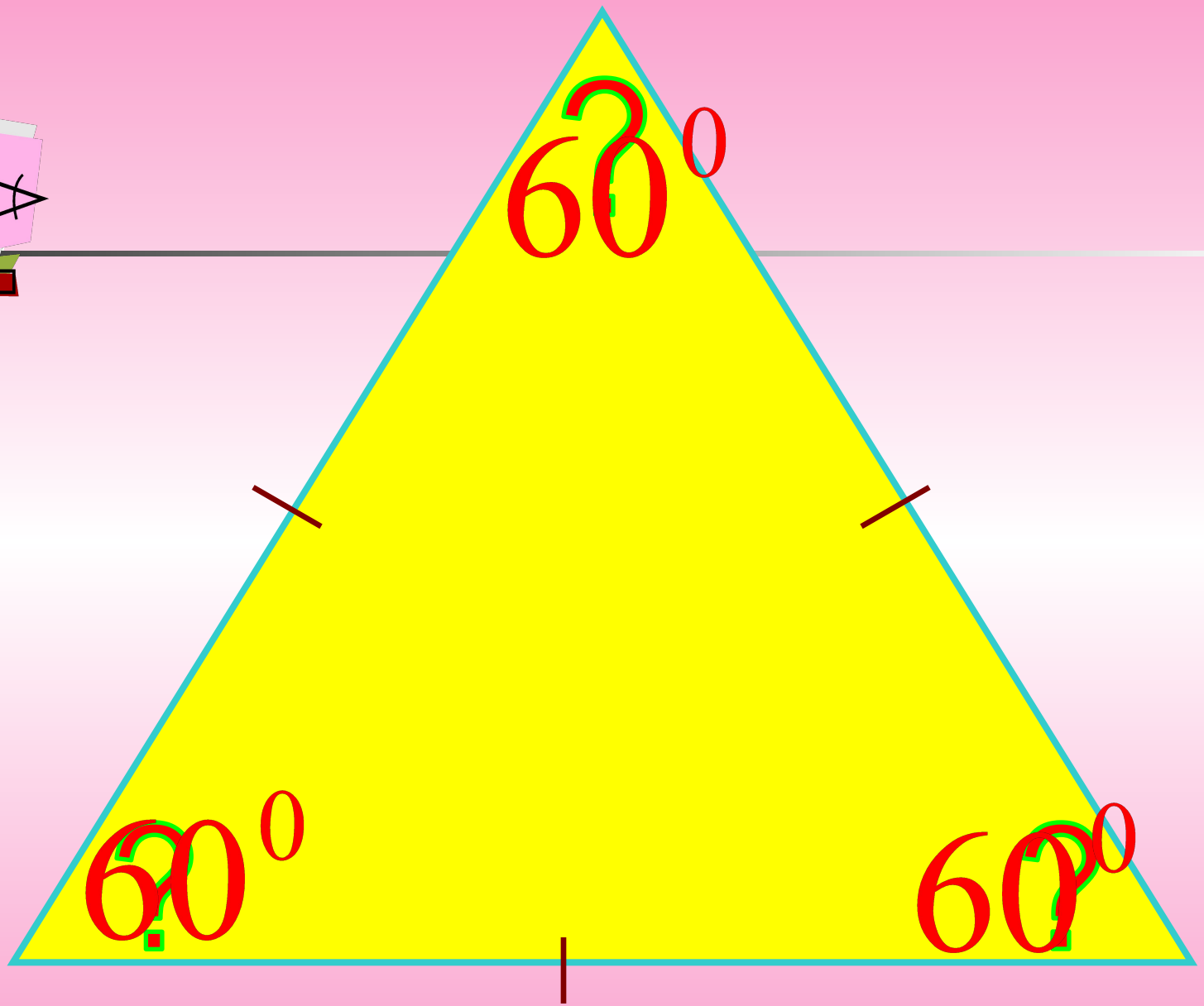
60°
60°
60°

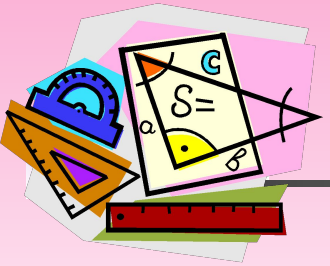

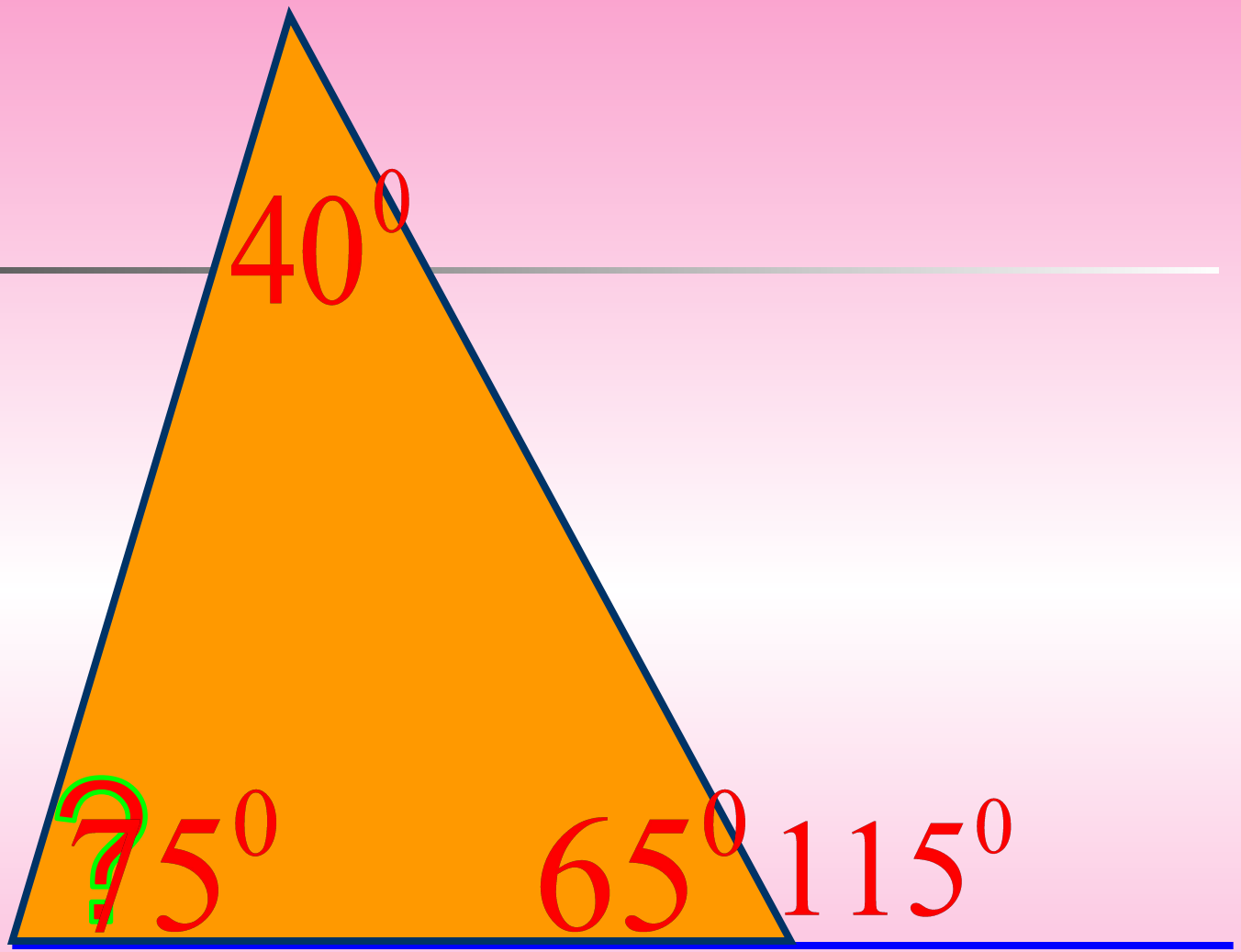
40⁰
?
75⁰
65⁰
115⁰

№1199

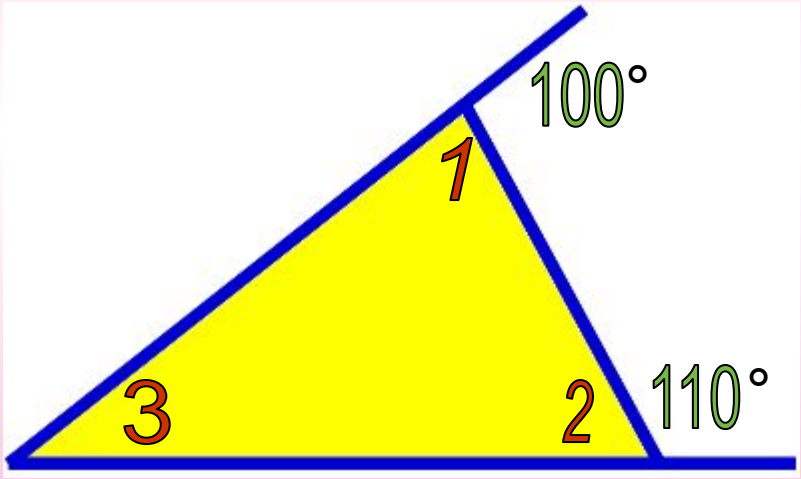

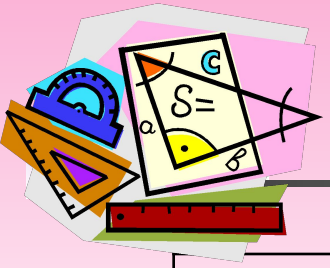

Найдите углы треугольника

$\angle 1 = 180° - 100° = 80°$

$\angle 2 = 180° - 110° = 70°$

$\angle 3 = 180° - (80° + 70°) =$

$= 30°$

Ответ: 80 °,70°, 30°.

Заполните таблицу, получите имя древнегреческого ученого

	1	2	3	4	5	6
∠A	25°	35°		135°		90°
∠B	75°		57°		60°	60°
∠C		35°	73°	90°	60°	

Таблица возможных ответов

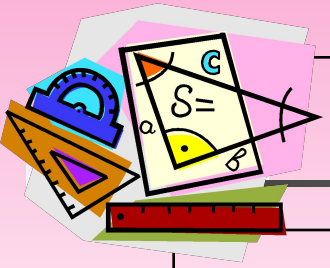

Е 80°	П 65°	Т 100°
Р 40°	В 110°	М 70°
К 50°	Д 30°	К 35°
Н 45°	Л -	Б 25°
И 60°	С 0°	Г 85°

Е в к л и д

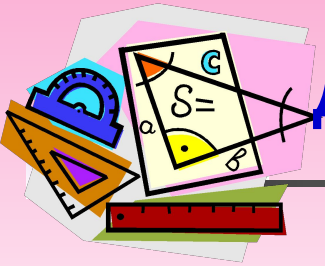

Евклид (3 в. до н. э) – древнегреческий математик

«К геометрии нет царской дороги»

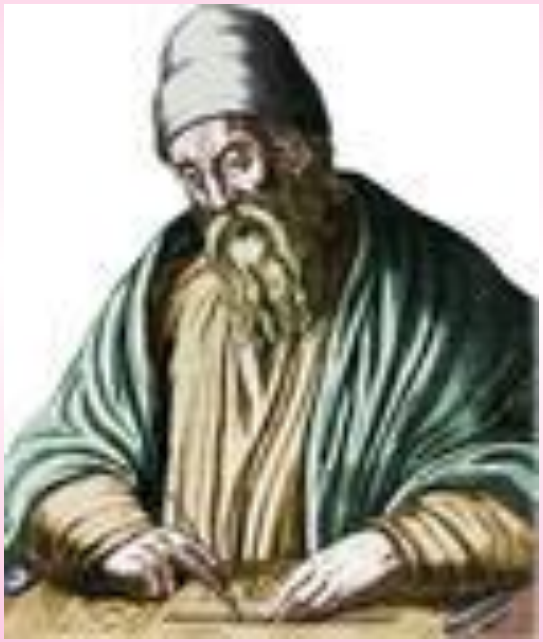

Главный труд - «Начала» (15 книг)

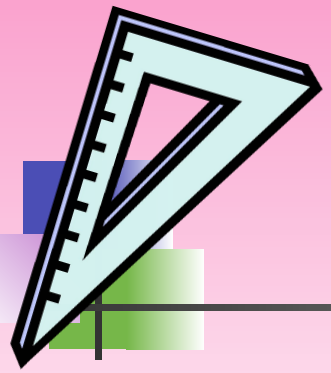

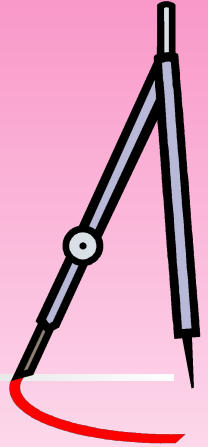

Путь познания увлекателен, но не усыпан розами.

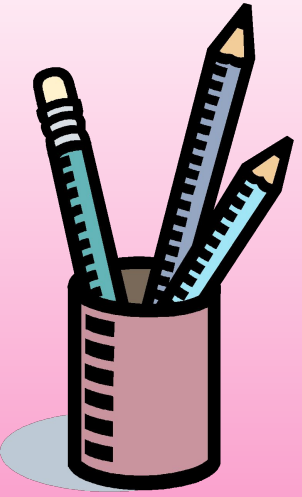

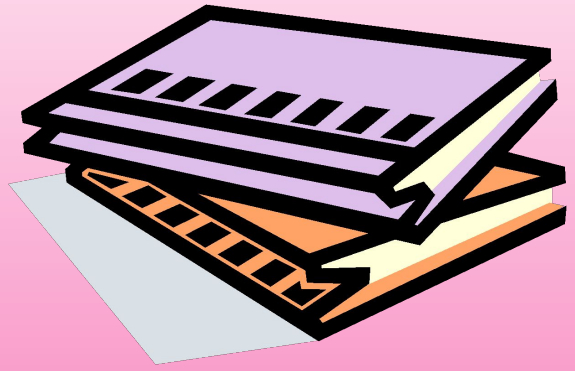

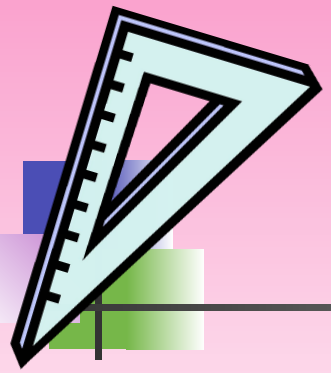

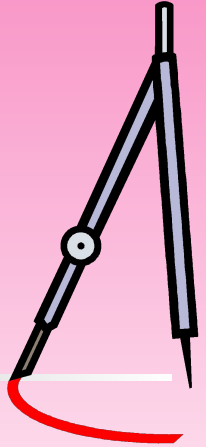

Спасибо за внимание.

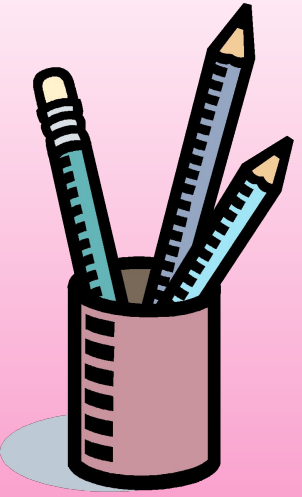

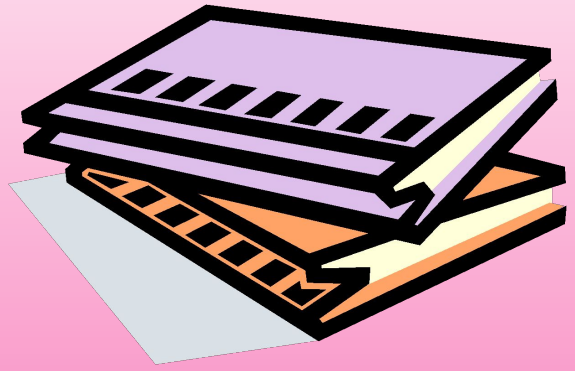