# Пространство и размерность

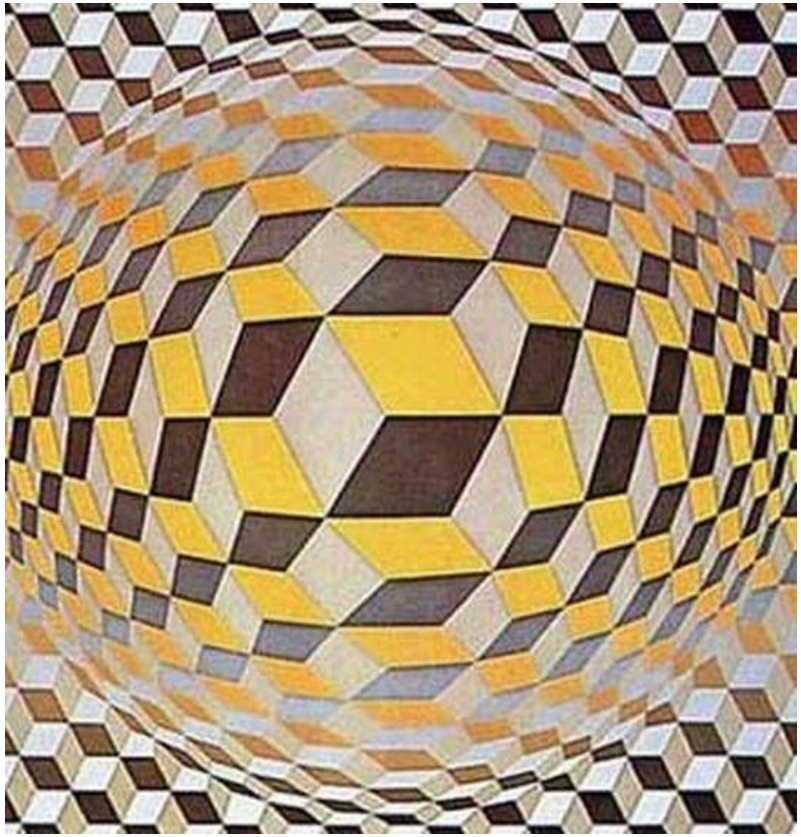

- Учитель математики МОУ «СОШ с. Березово Пугачевского района Саратовской области»

# Цели урока

- Познакомить с понятием «пространство», «размерность»
- Показать их взаимосвязь и взаимосвязь с геометрическими фигурами

# ПРОСТРАНСТВО

- Трехмерное пространство
- Двухмерное пространство
- Одномерное пространство

# Современные дома

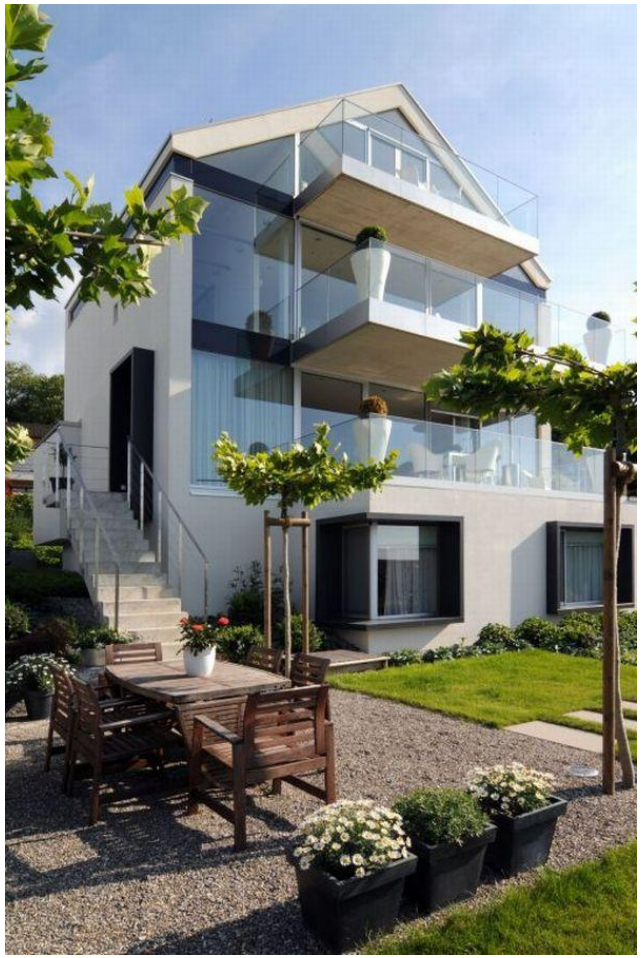

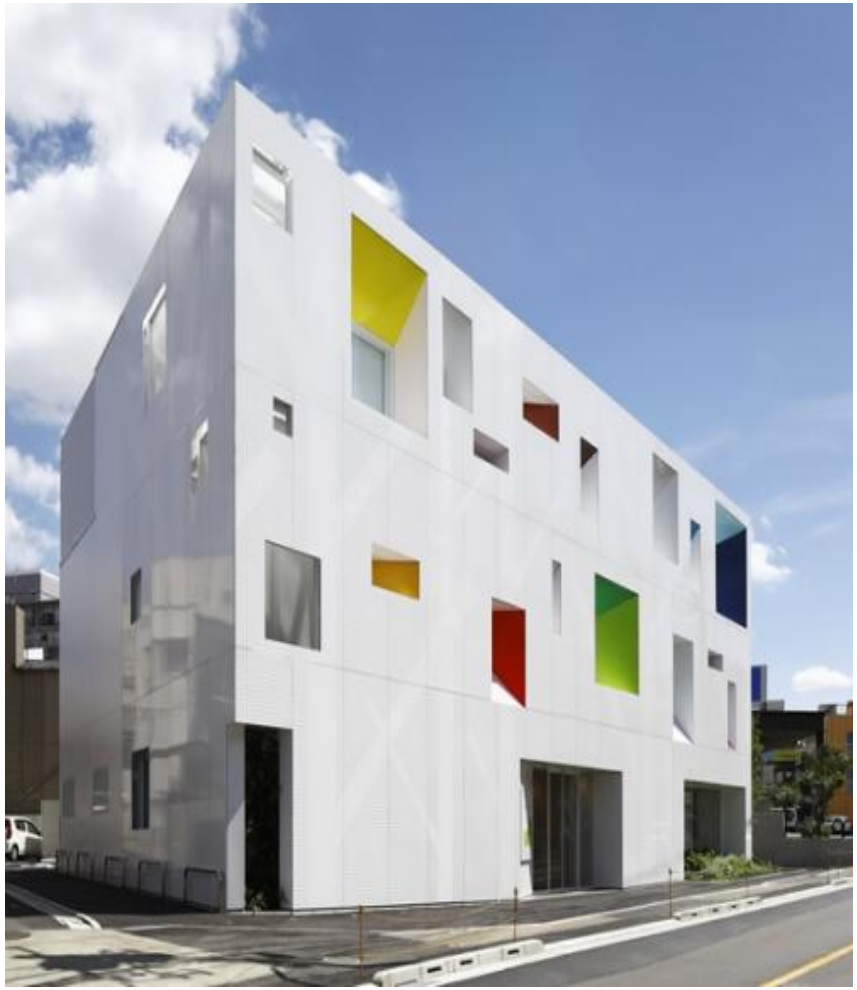

# Трехмерное пространство

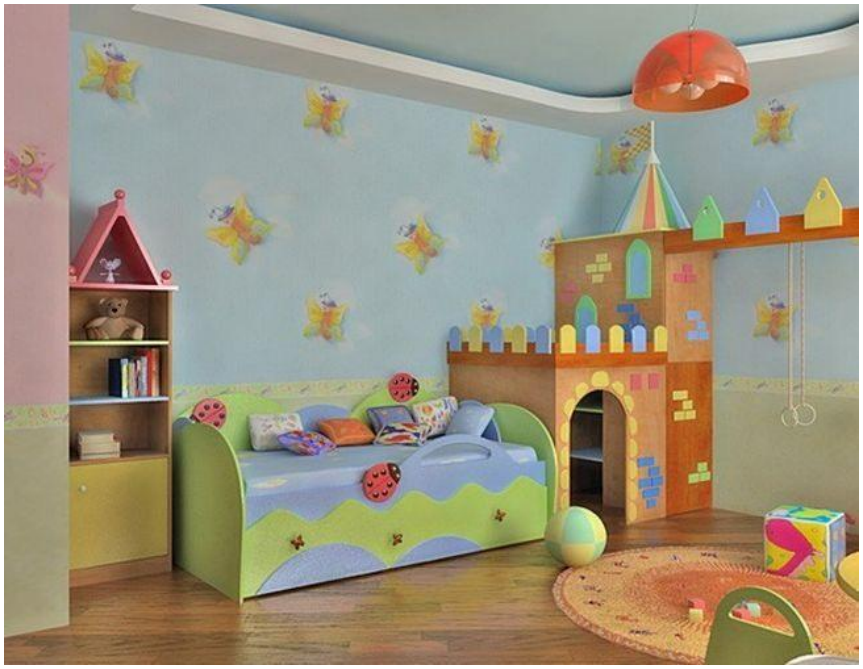

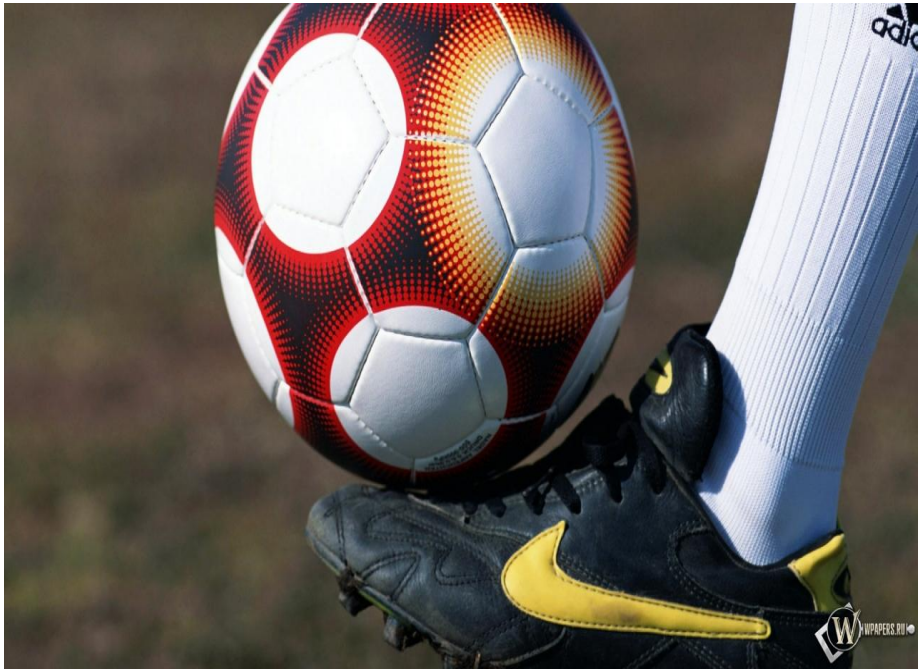

# *Все предметы в окружающем нас мире имеют три измерения*

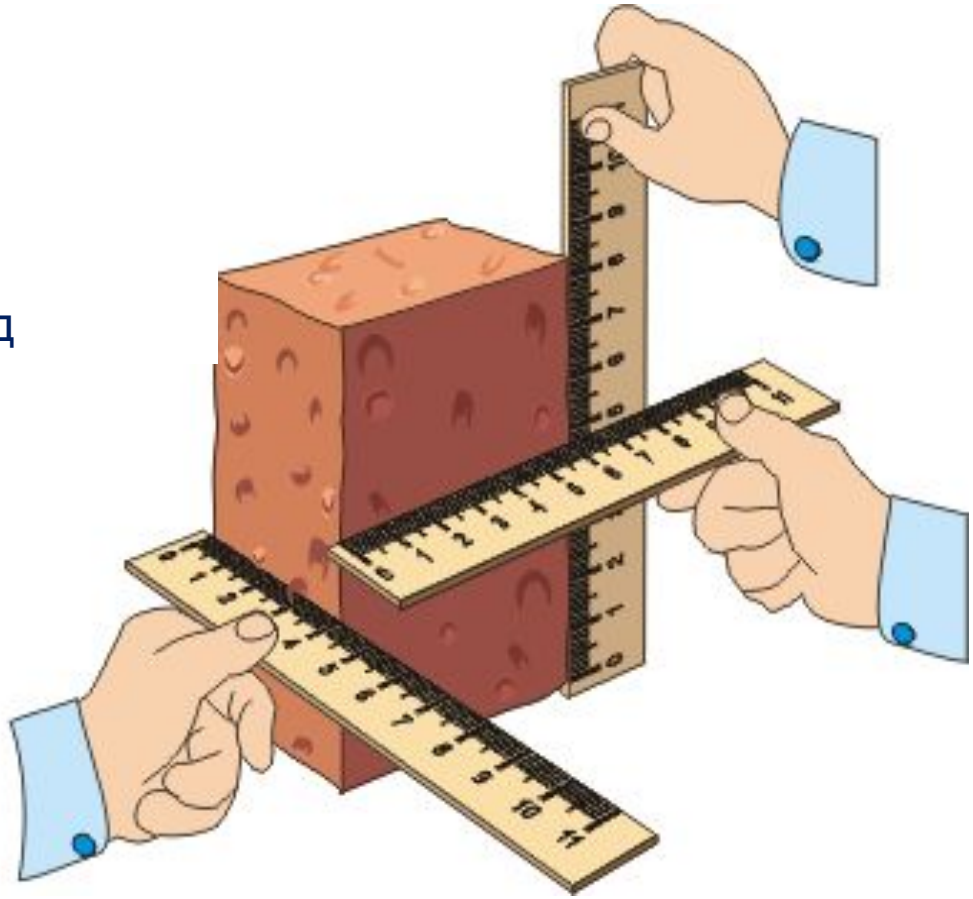

Прямоугольный параллелепипед

# Трехмерное пространство

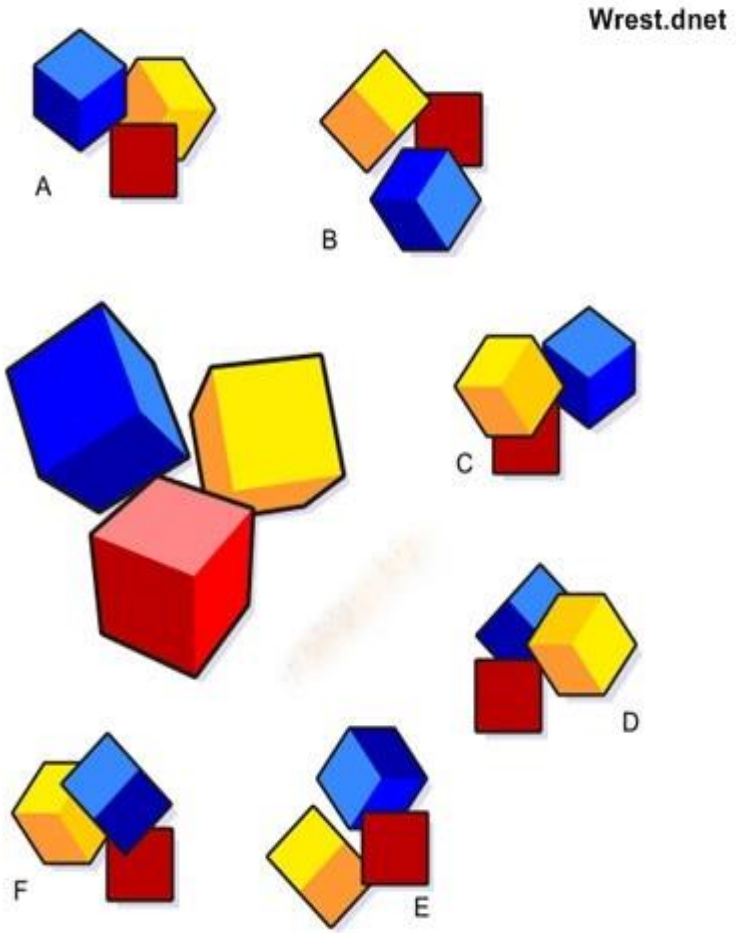


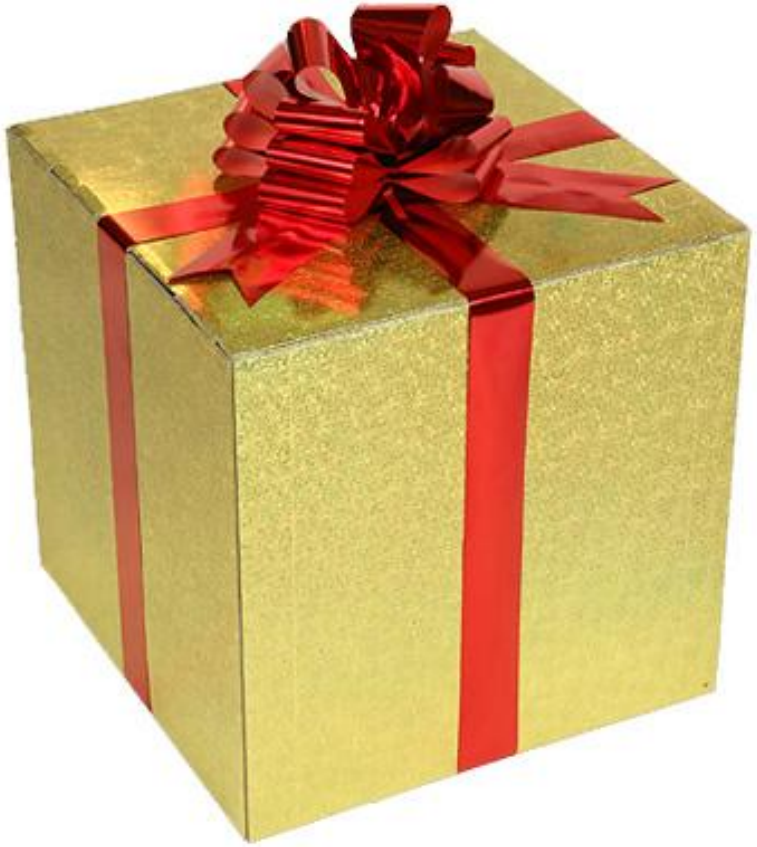

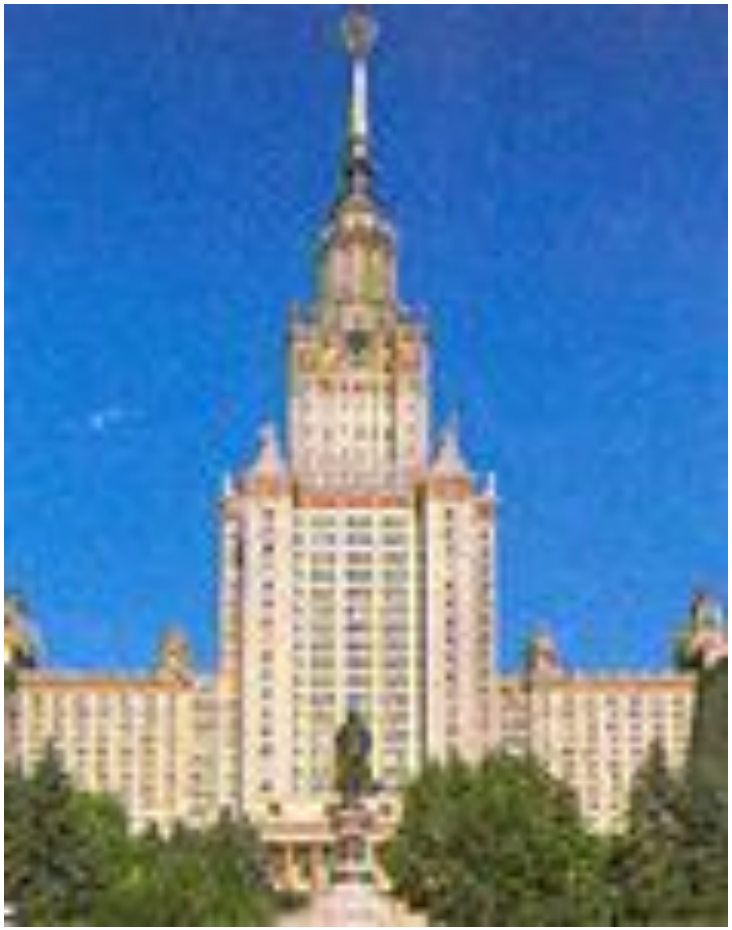

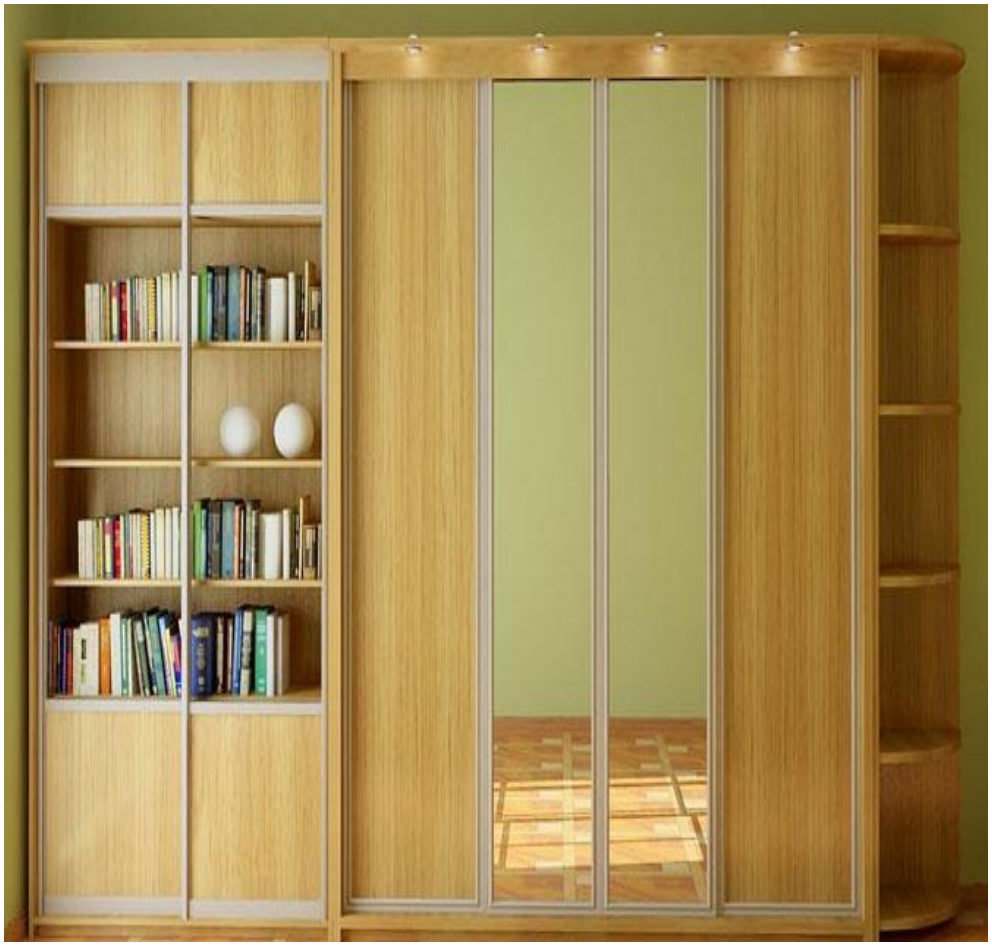

# Двухмерное пространство

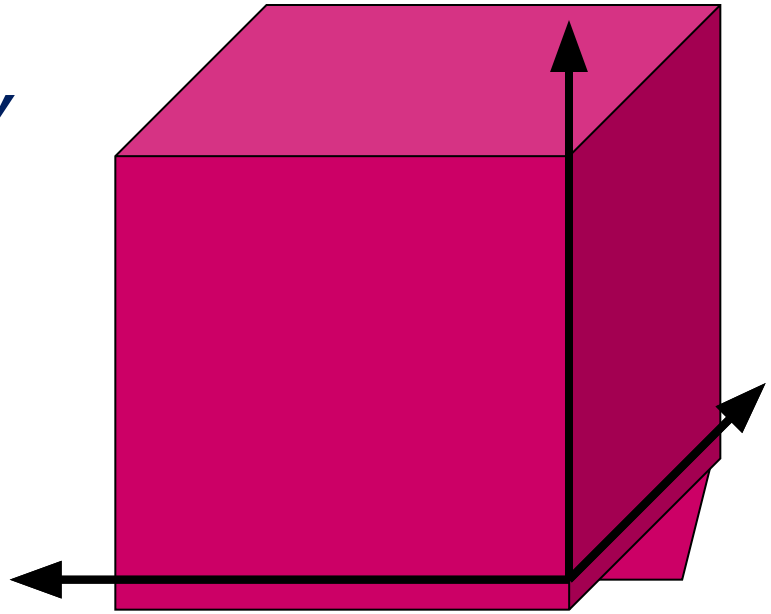

- Попробуем убрать одно измерение- высоту
- Мир стал плоским, как лист бумаги. Осталось два измерения- длина и ширина

# Двухмерное пространство

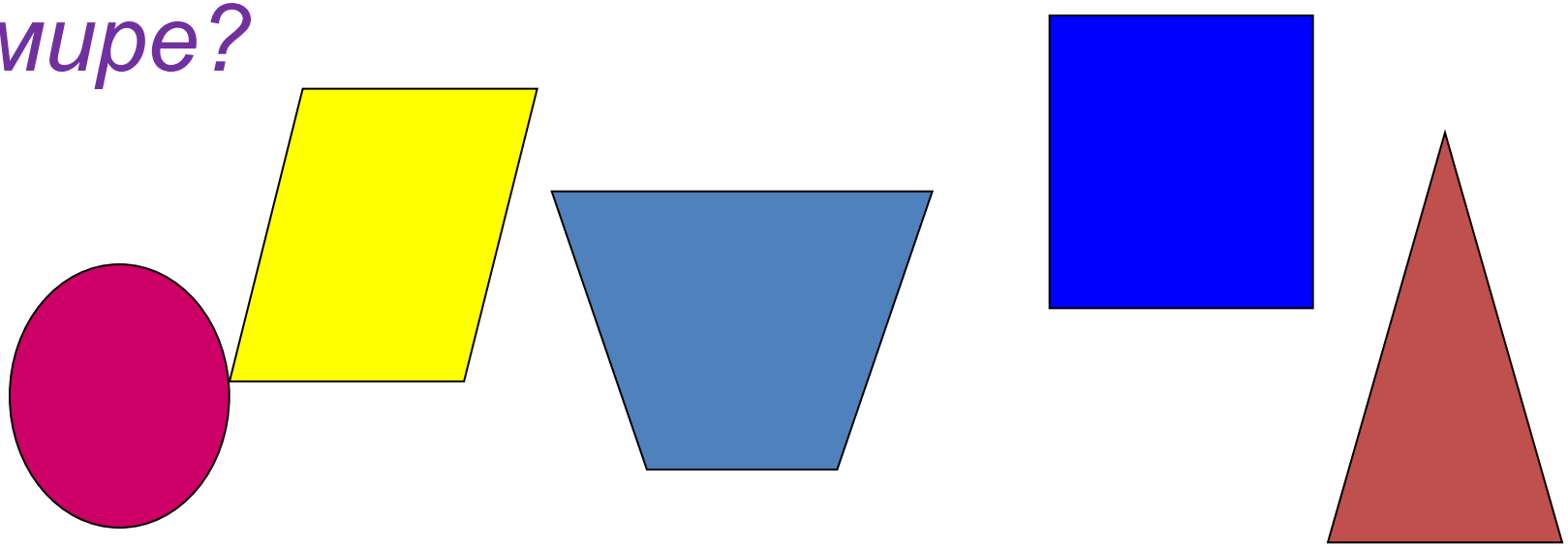

- Плоскость является двухмерным пространством
- Какие фигуры могут жить в этом мире?

# *Двухмерное пространство*

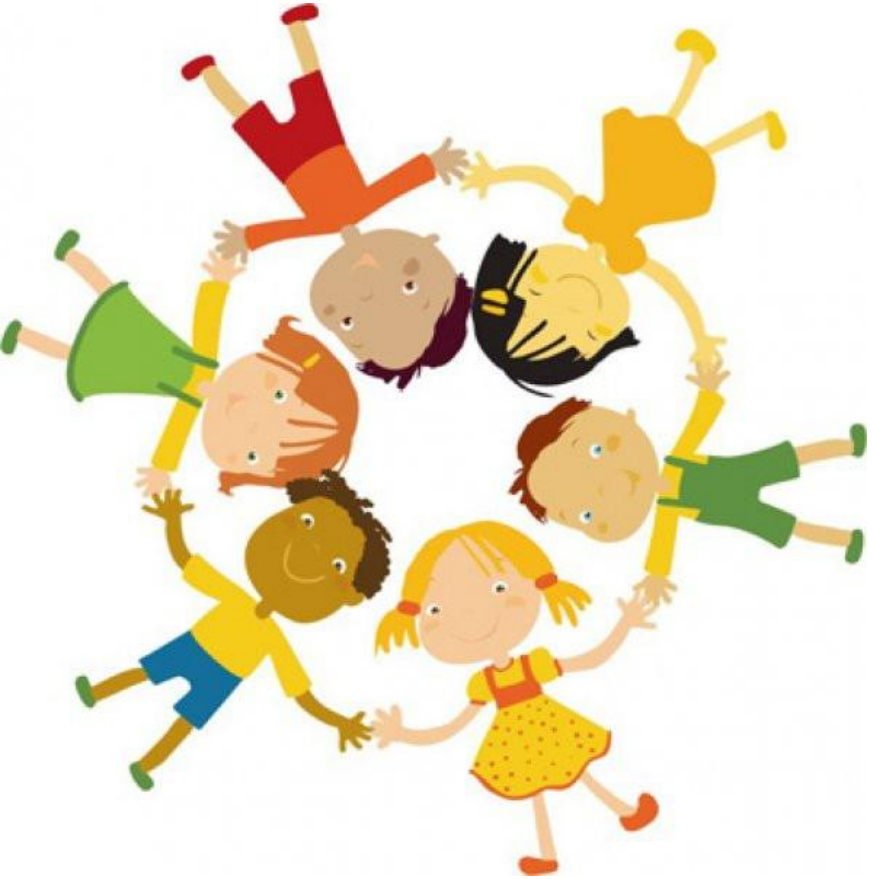

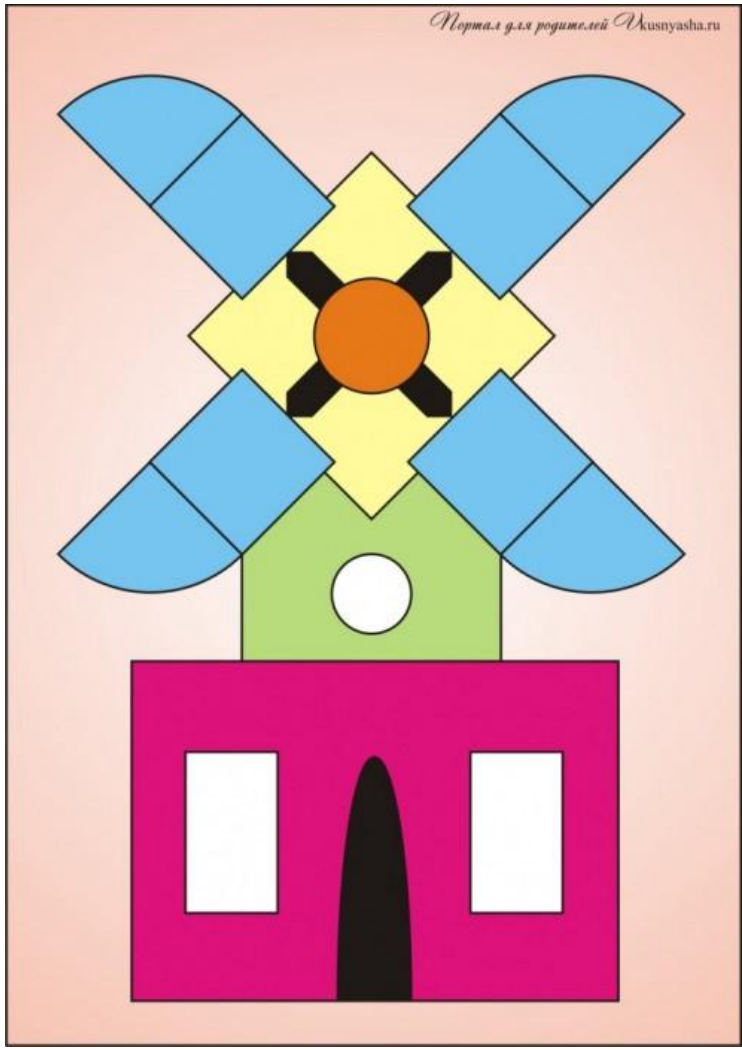

- Рисунки

# Задание 5

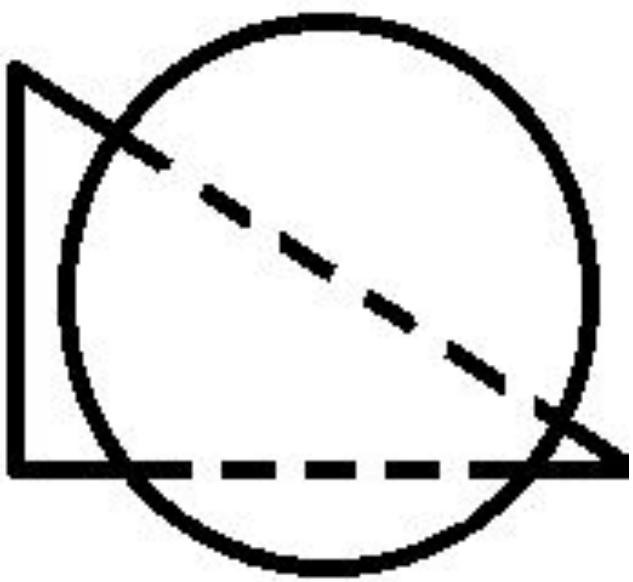

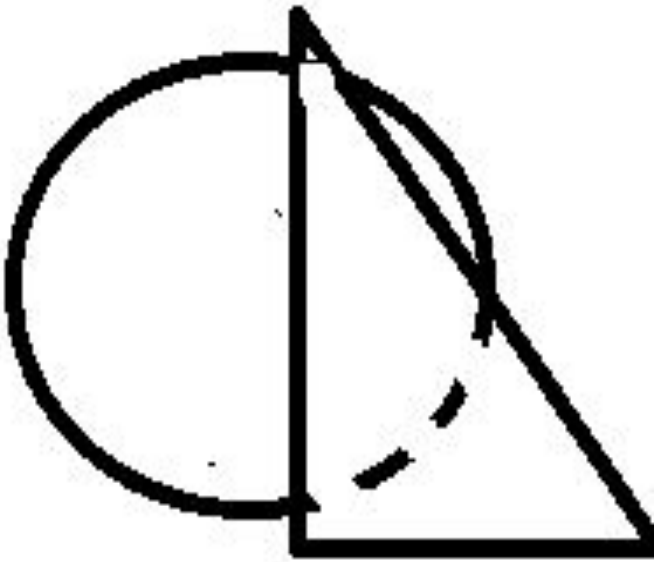

# Одномерное пространство

- Попробуем убрать еще одно измерение

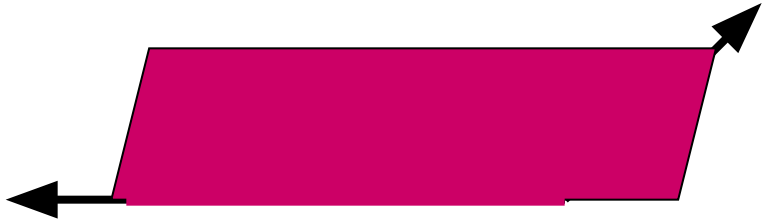

- Осталось одномерное пространство с одним измерением - длиной

# Одномерное пространство

- Этот мир полностью лежит на прямой.

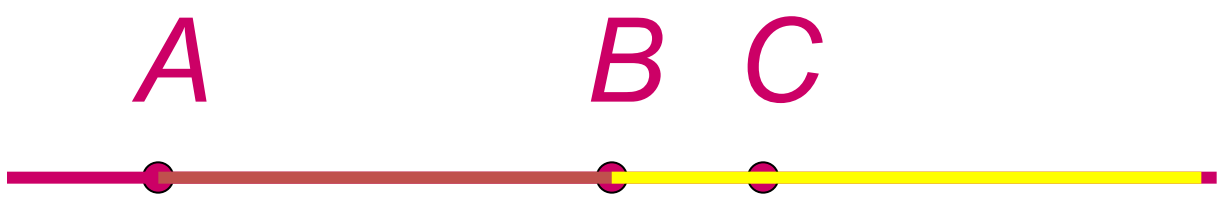

- Какие фигуры могут жить в этом мире?
- Жители его- отрезки, лучи,точки

# Нуль измерений

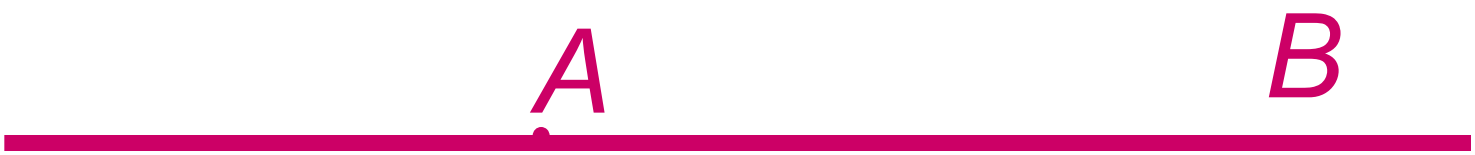

- Давайте уберем и длину
- В мире геометрии существует фигура, которая не имеет измерений.
- Что же это за фигура?

*Это точка*

# Пространство и размерность

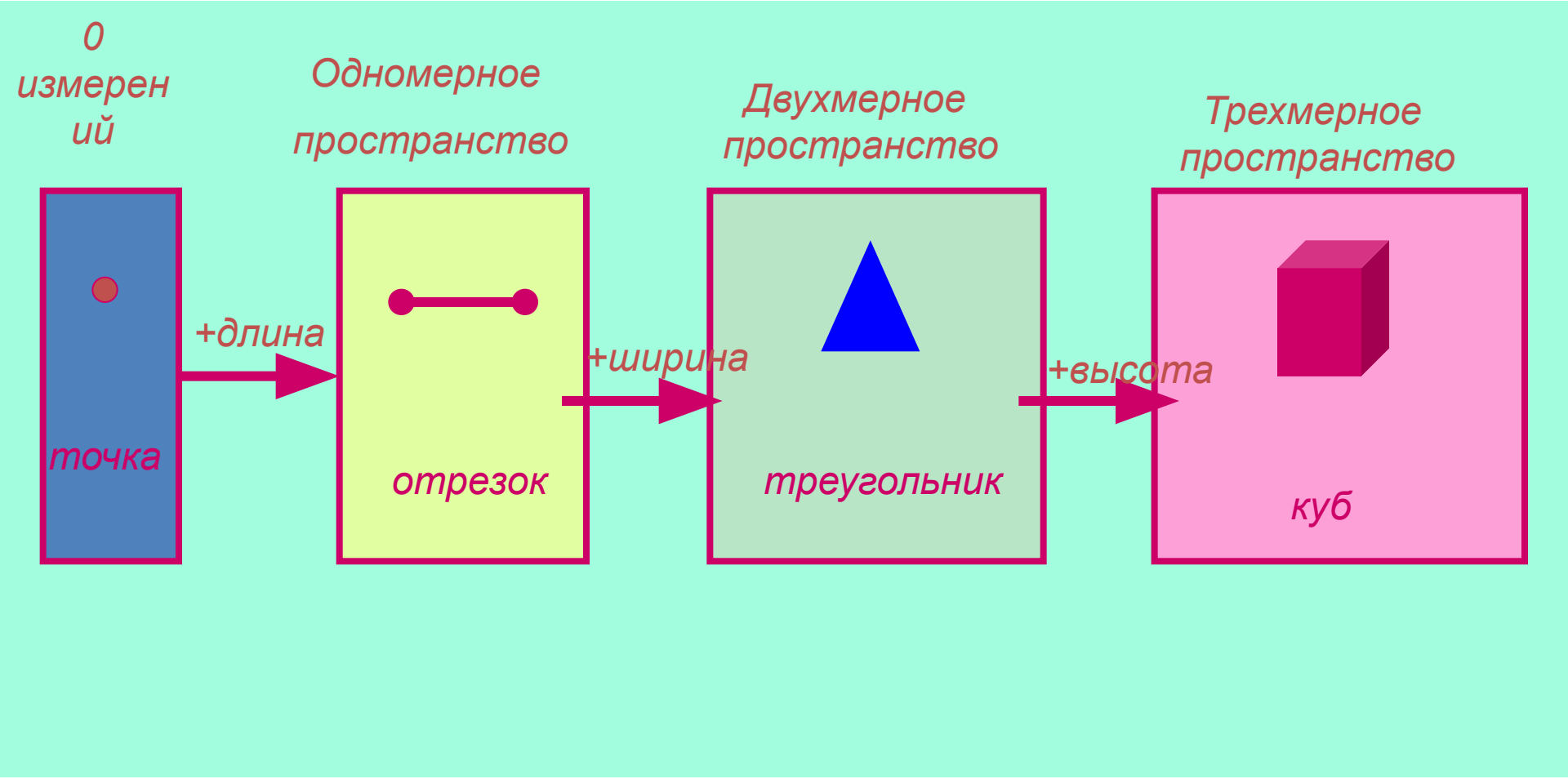

# Задание7

- Разделите тетрадь нам 2 части
- Слева напишите(нарисуйте) фигуры , которые можно поместить в плоскость
- Справа, которые  нельзя поместить в плоскость

# Перспектива

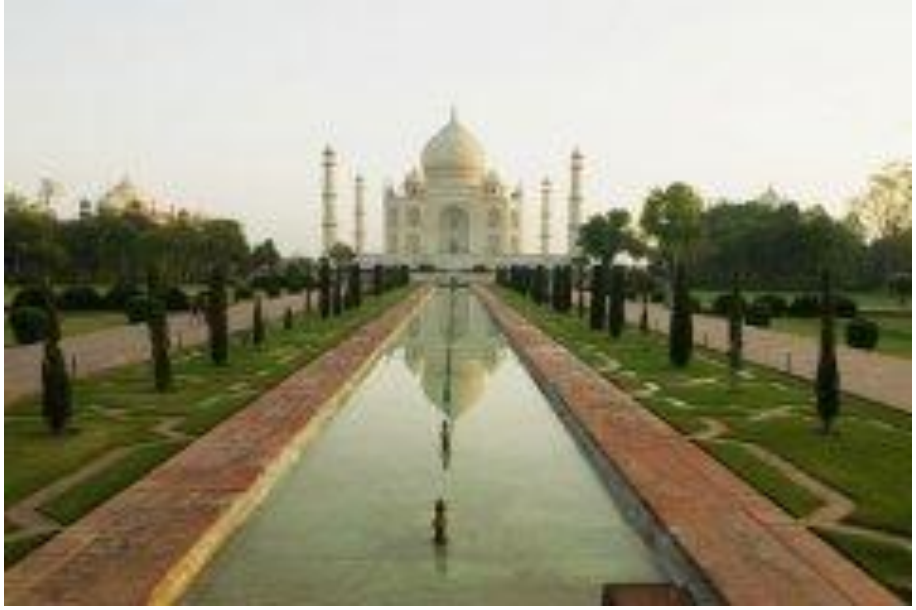

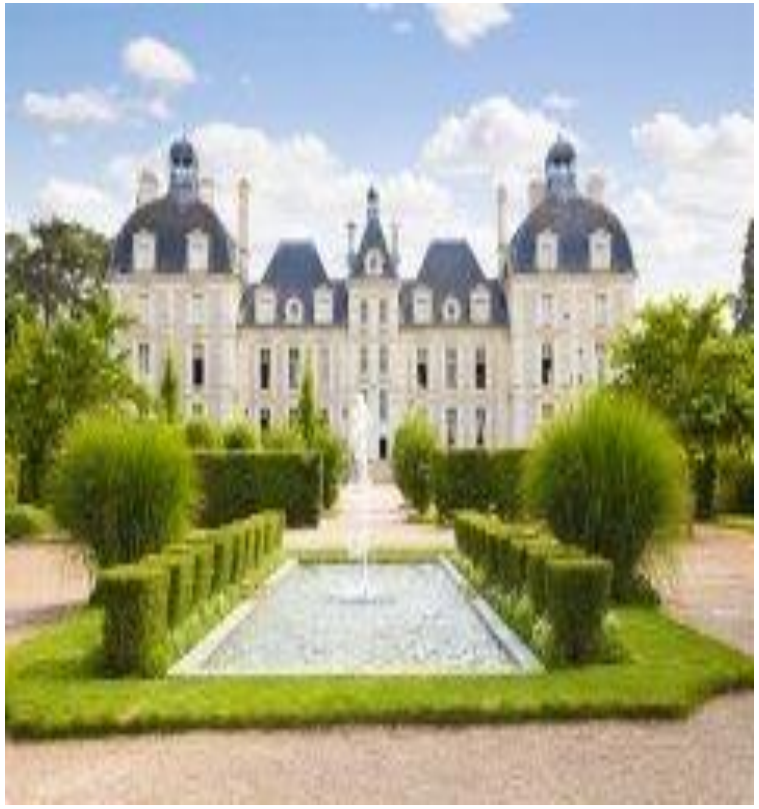

- С давних времен люди пытались показать пространственные фигуры на плоскости
- Разработана научная теория перспективы, которая позволяла обмануть зрение
- Линии, уходящие вдаль –сходятся в одной точке

# Рисунки венгерского художника Викт

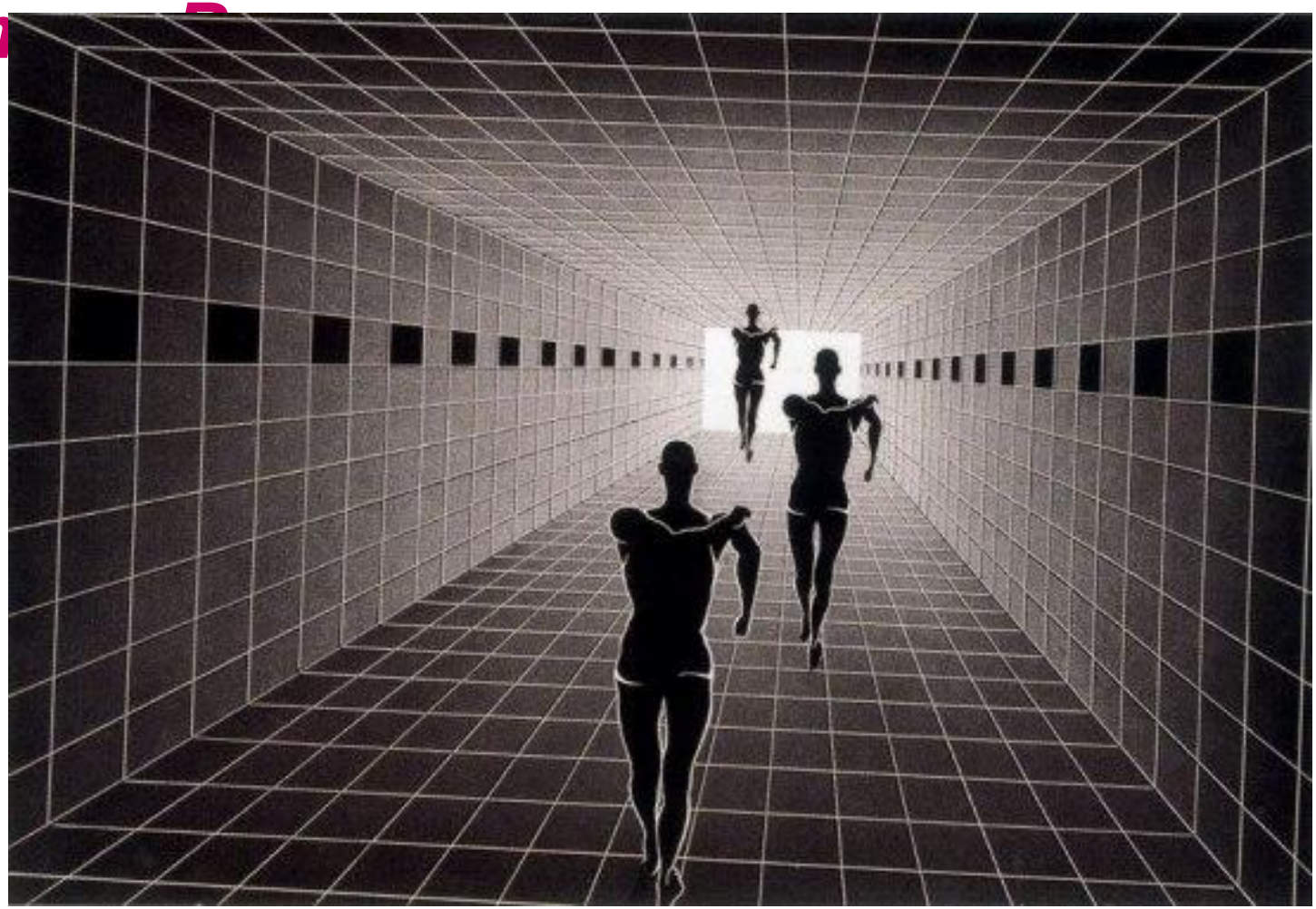

# Рисунок в стиле Вазалери. Голенкины Юля и Вика 10 кл

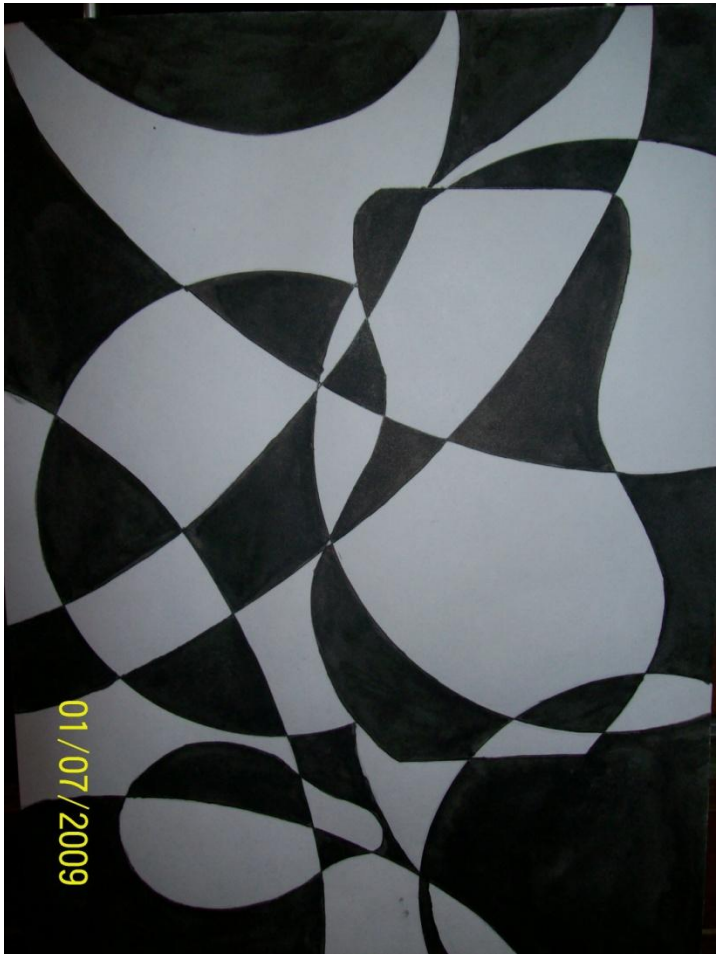

# Изображение пространственных фигур

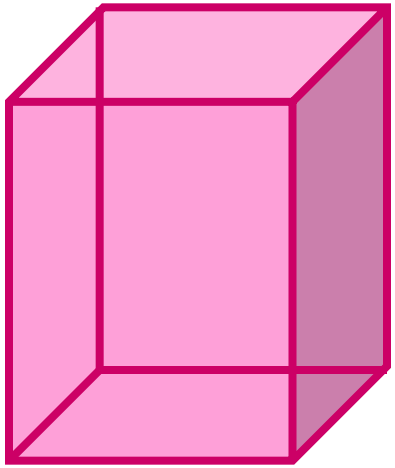

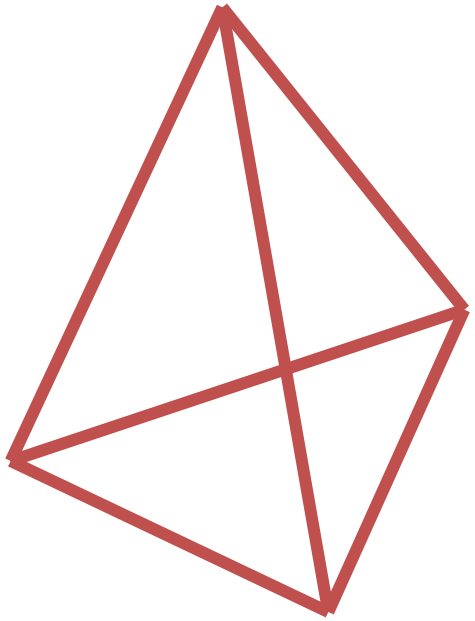

- *В геометрии принято изображать линии, скрытые от взора наблюдателя, пунктирными*

# Задание 7

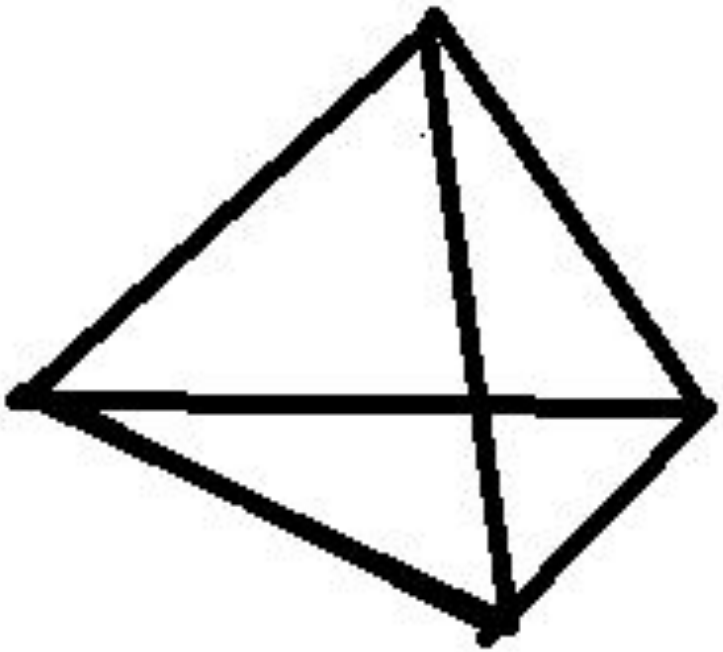

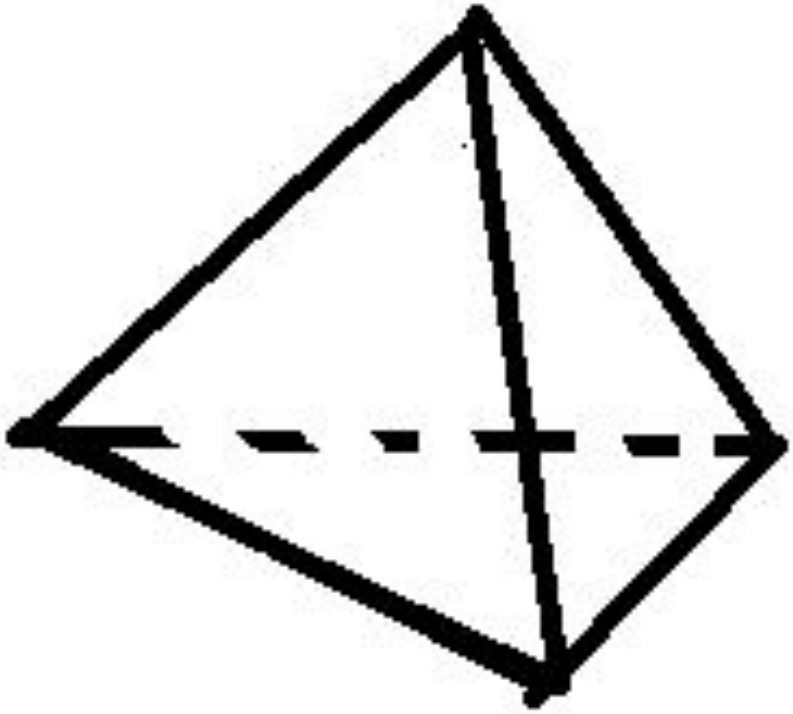

# Задача

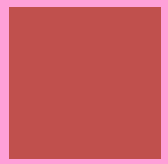

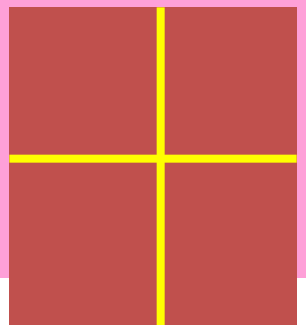

- *Сколько одинаковых квадратов надо взять, чтобы сложить квадрат в два раза больший данного?*

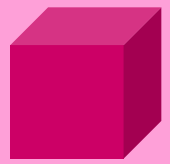

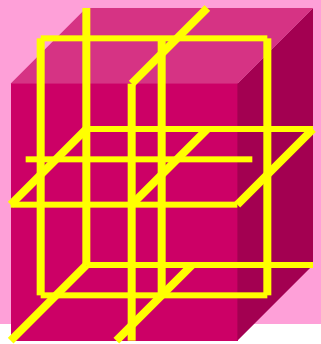

- *Сколько одинаковых кубиков надо взять, чтобы составит куб в два раза больший данного куба?*

# Задача

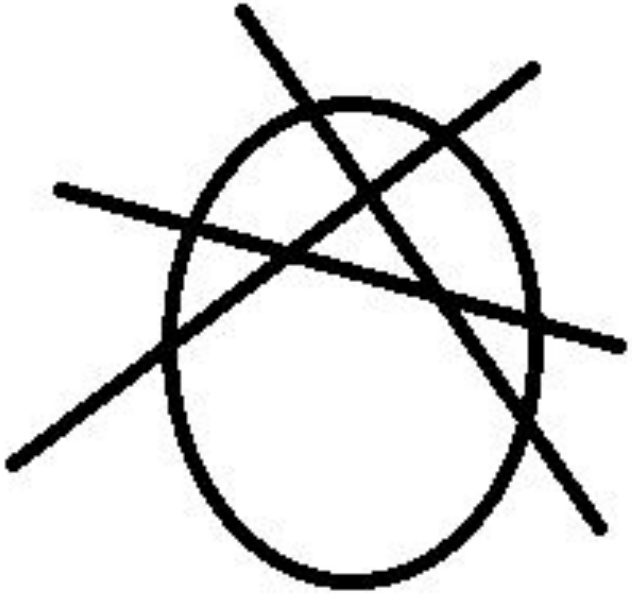

# Домашнее задание

- Творческая работа «Я- в двухмерном пространстве»