# Конкурсный урок математика 2 класс

Учитель начальных классов
МОУ многопрофильная гимназия № 12 г. Читы
Позднякова Елена Николаевна

Лена

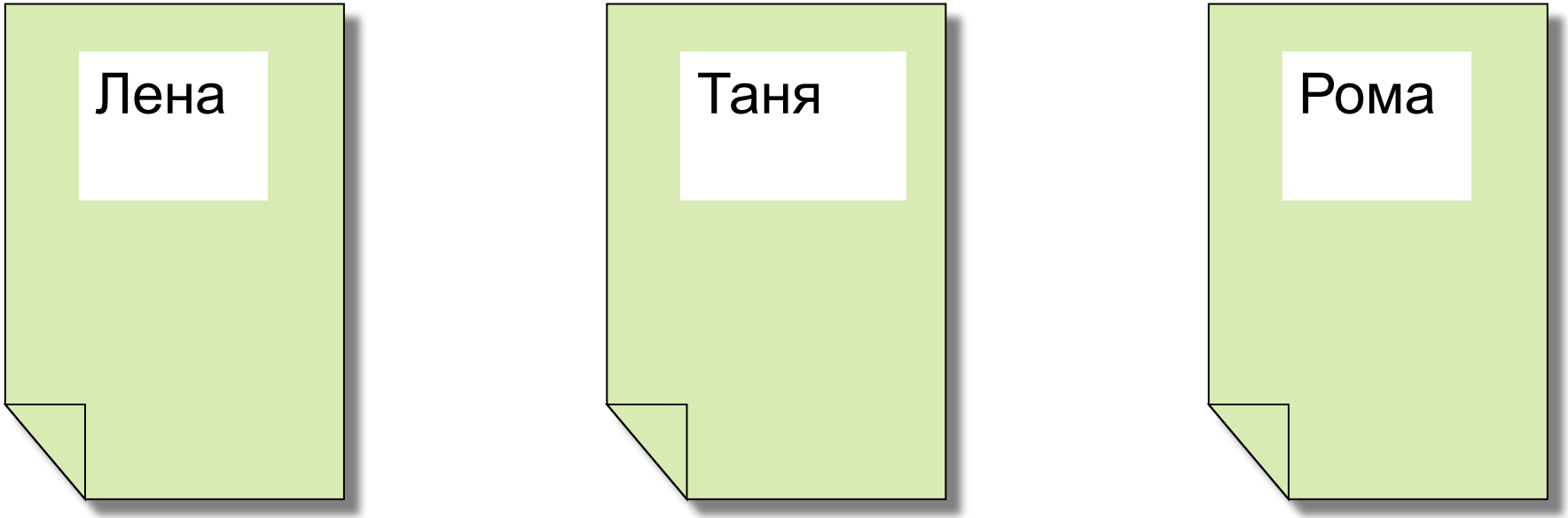


У Ромы не «3», а у Лены  не «3» и не «5».

Кто какую отметку получил?

# Проверь себя!

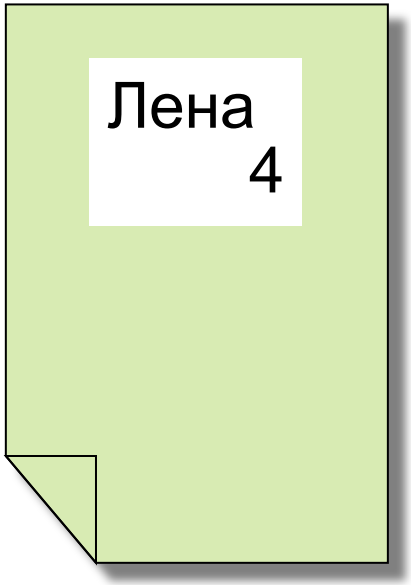


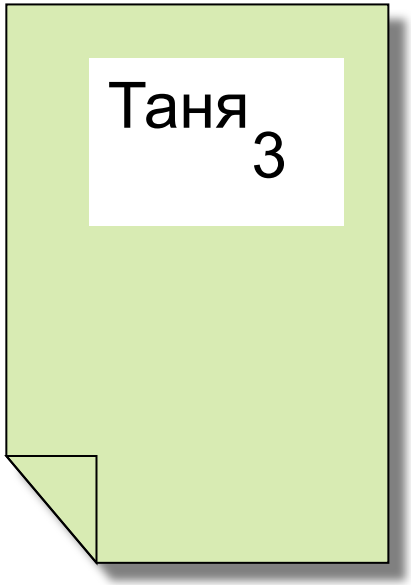


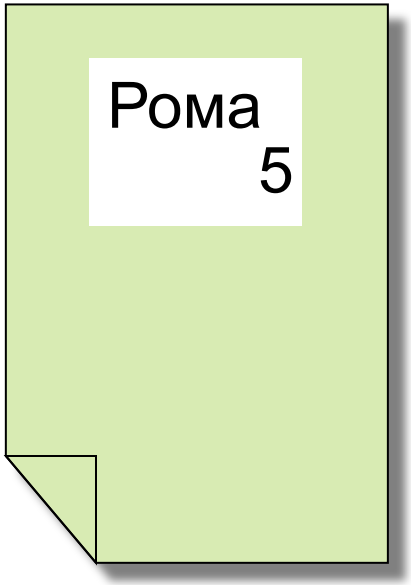

# Запомни!

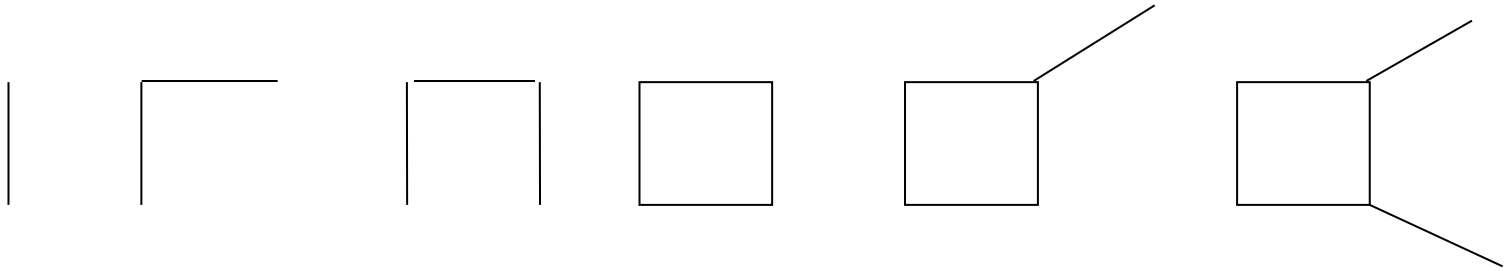

# Проверь себя!

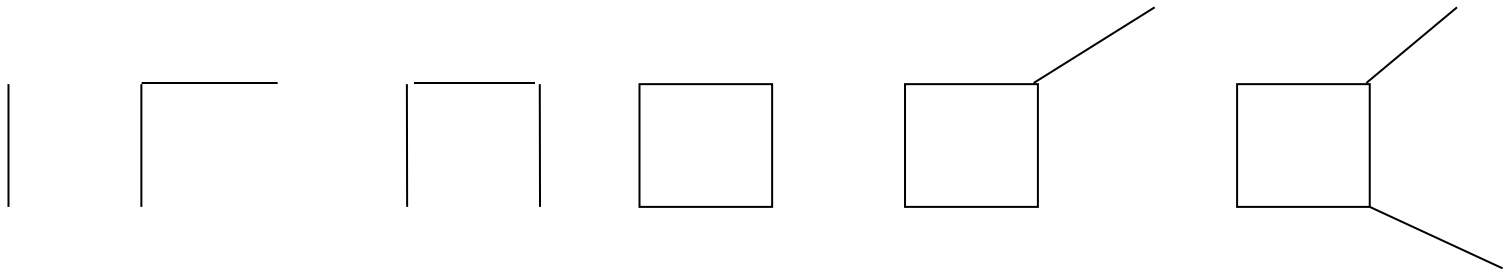

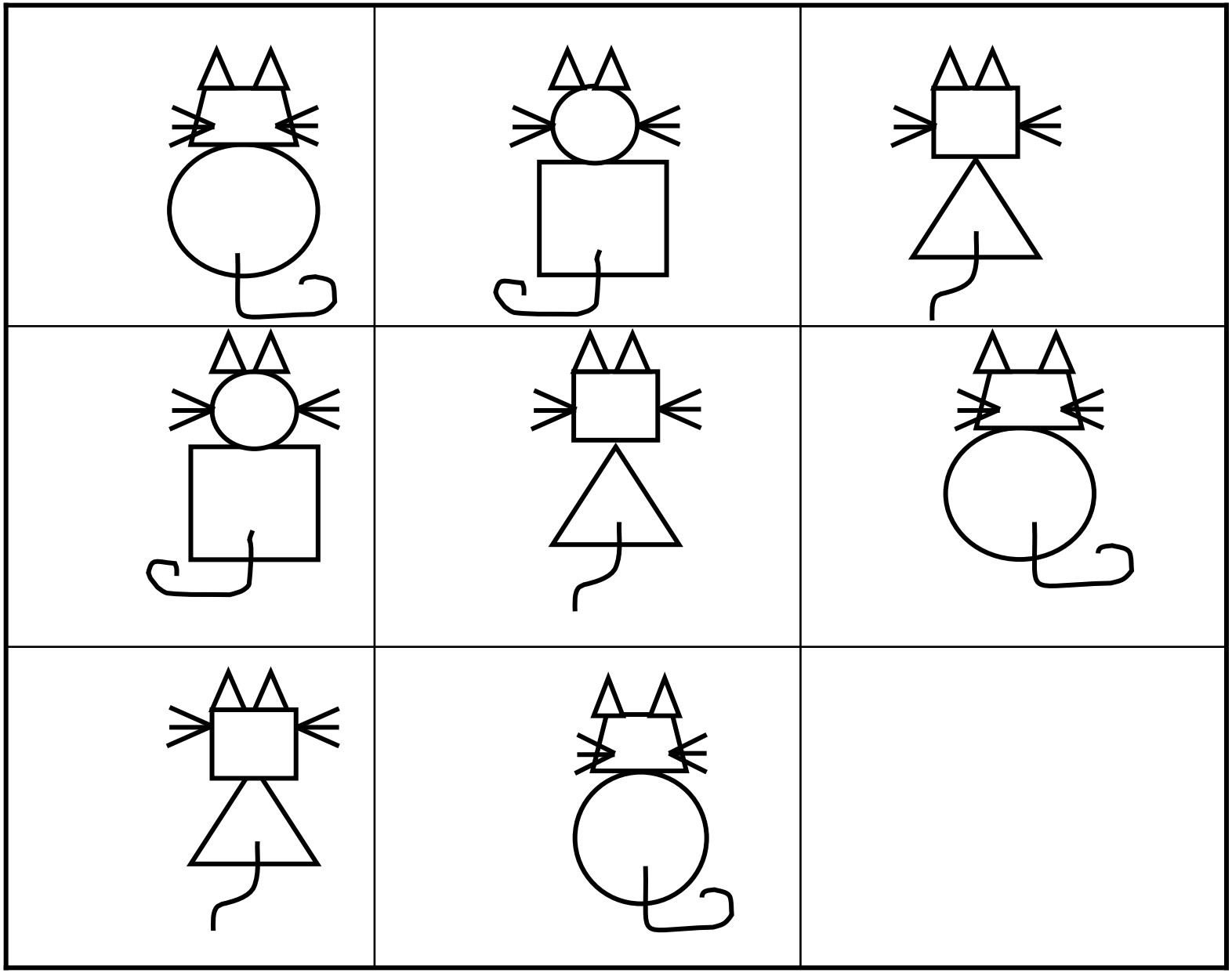

# Проверь себя!

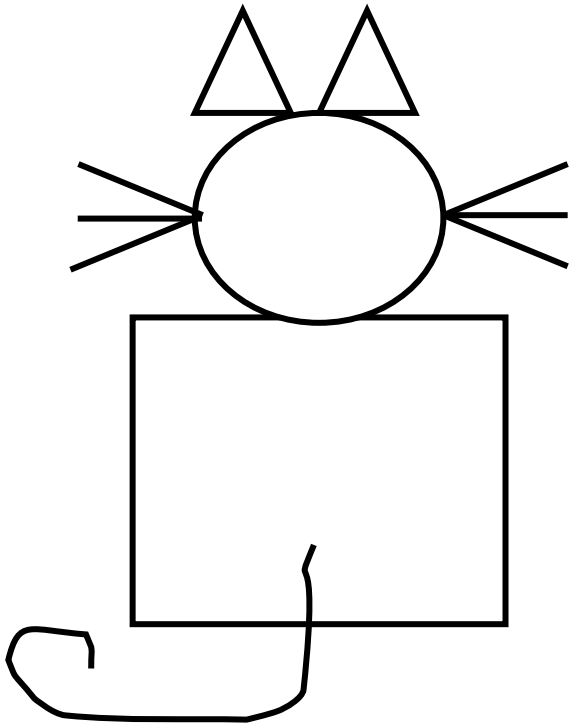

# Какую из этих схем составила Таня?

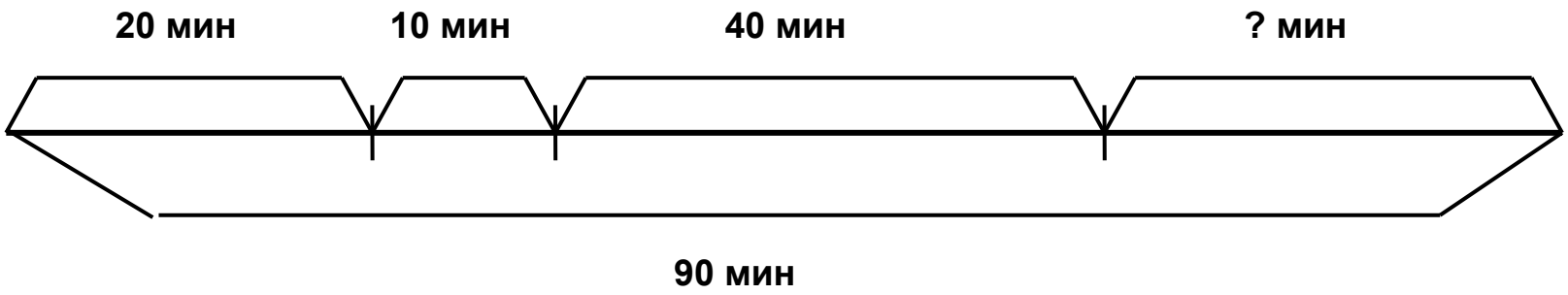


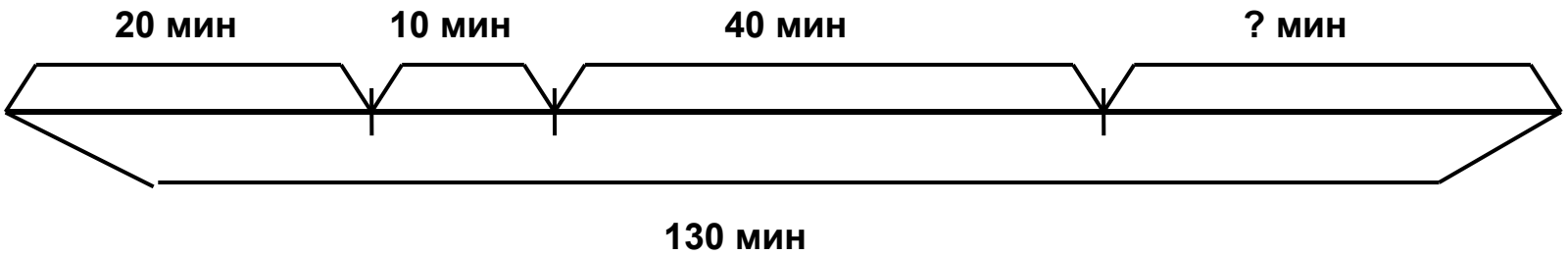

**I способ:**

$$90 - (20 + 10 + 40) = 20 \text{ (мин)}$$

**II способ:**

$$90 – 20 – 10 – 40 = 20 \text{(мин)}$$

**III способ:**

$$20 + 10 + 40 + X = 90$$

$$70 + x = 90$$

# Волшебник Ум!

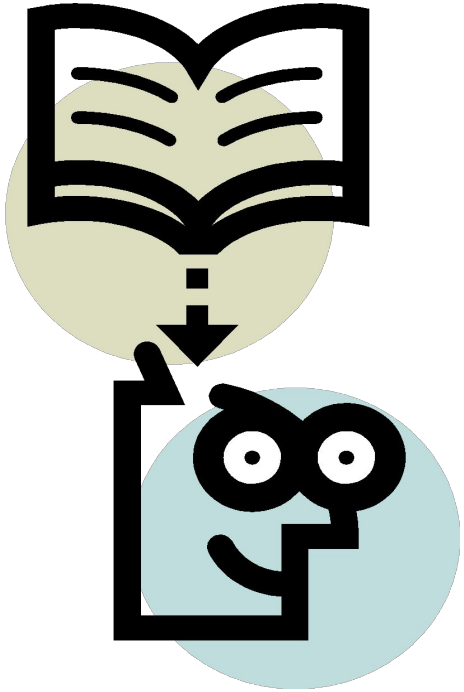

Цените этого волшебника, но не позволяйте ему лениться, тренируйте его – у него неограниченные возможности. И если вы с ним подружитесь, то он поможет вам открывать тайны, а их так много.