Добро пожаловать в мир правил дорожного движения.

Дале
е

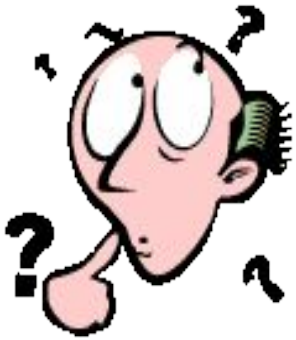

Вот так чудо- чудеса!
Подо мной два колеса,
Я ногами их верчу
И качу, качу, качу!

Велосипед

Мотоцикл

ОЙ- ОЙ- ОЙ! Как ты ошибся!

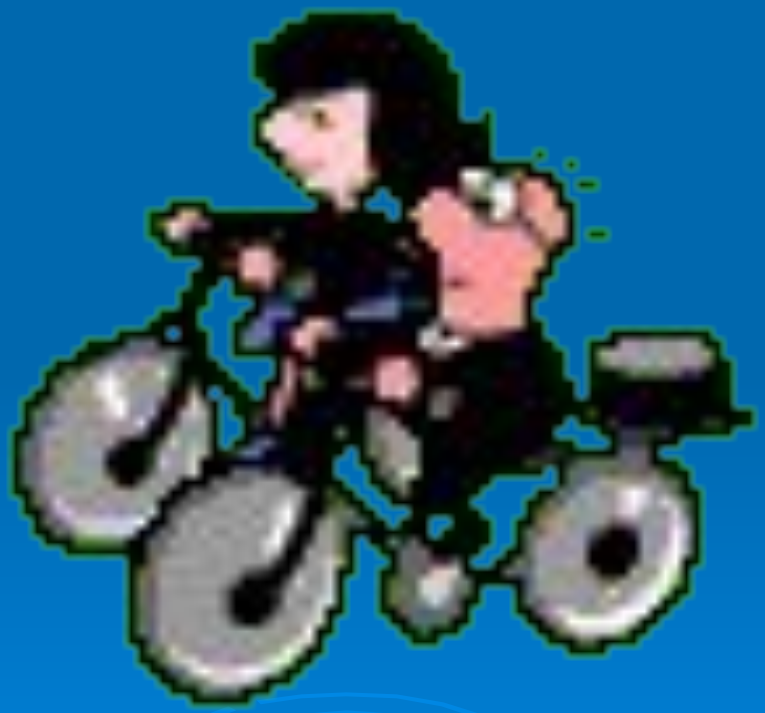

Умница!

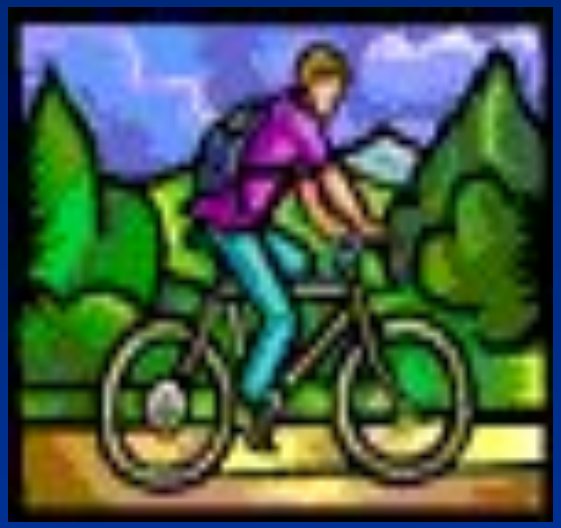

И так, в путь!

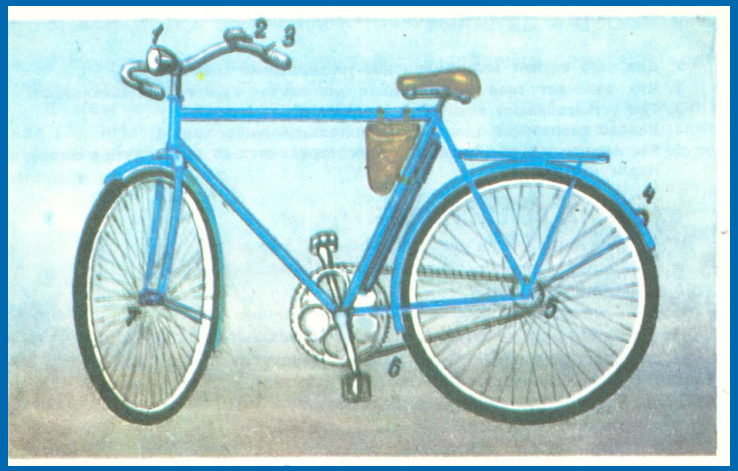

Ездить на велосипеде по проезжей части можно с

14 лет,

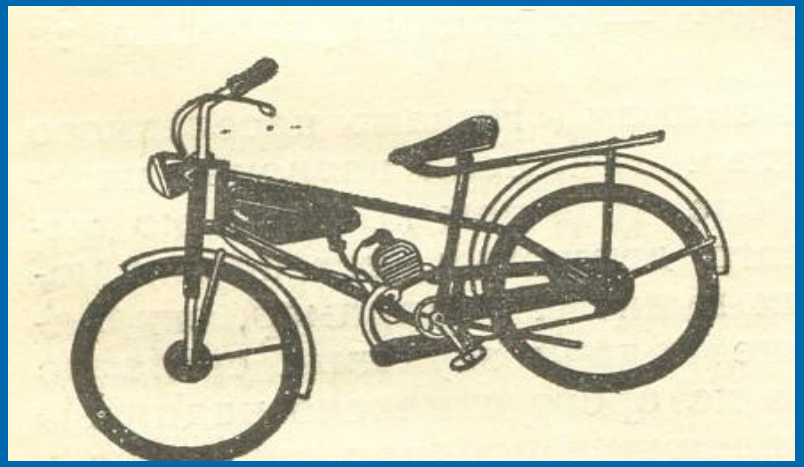

а на велосипеде с подвесным мотором- с

16 лет.

Ездить на велосипеде можно только в местах, где есть разрешающие знаки.

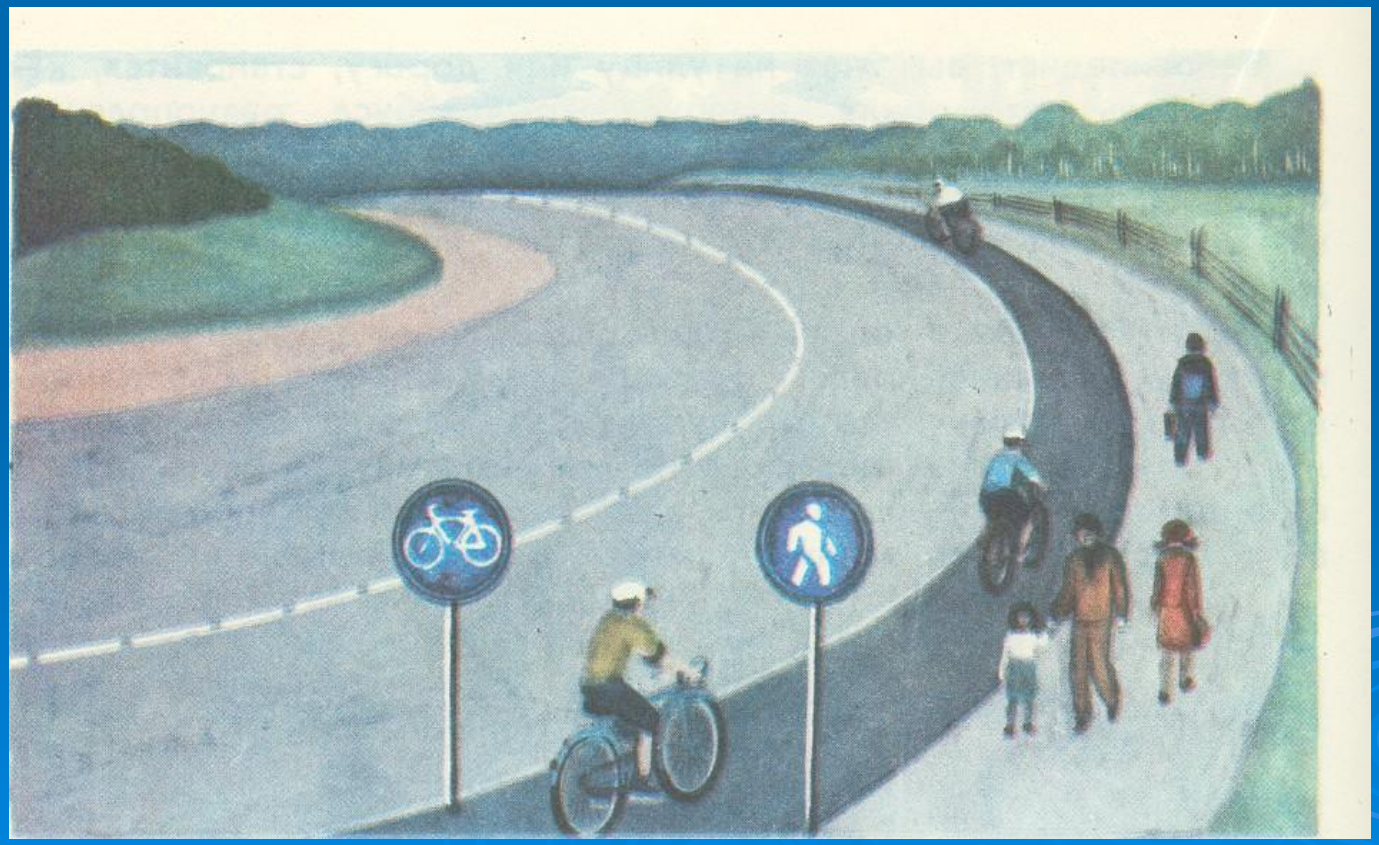

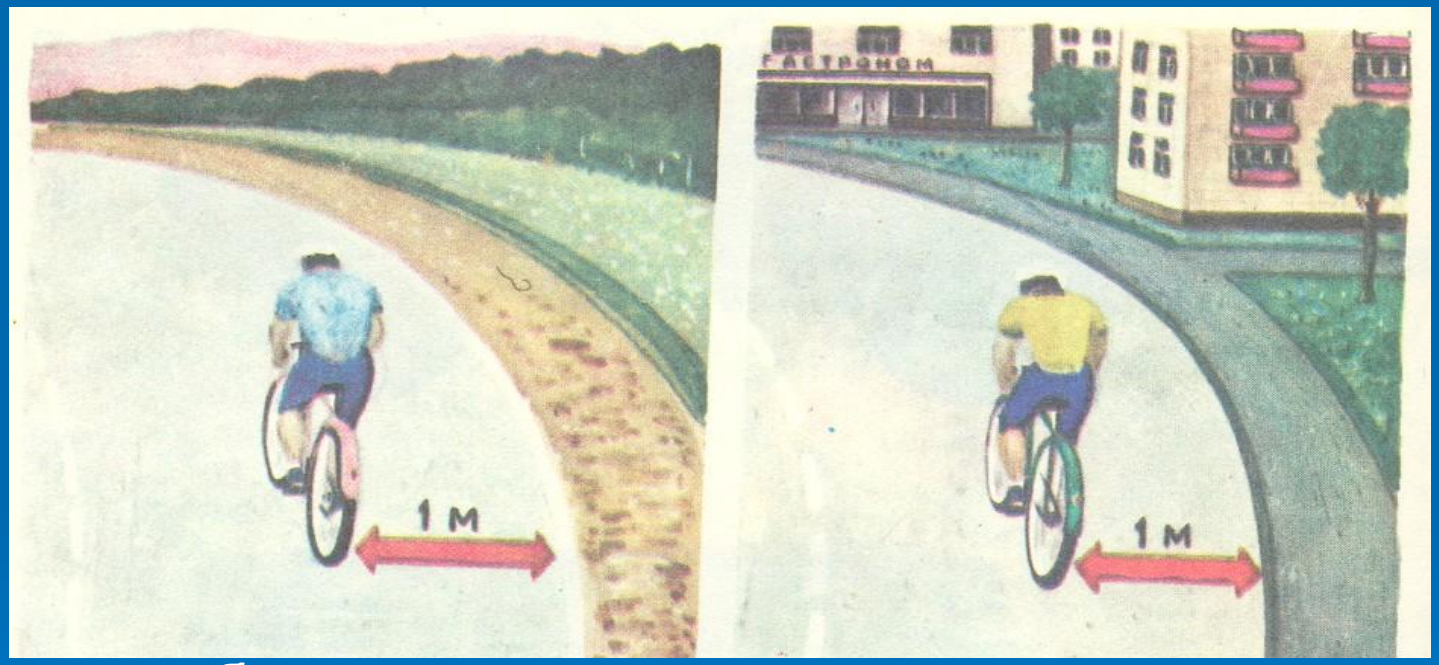

Нельзя ездить на велосипеде по тротуару и по середине проезжей части, где много автомобилей. Нужно ехать на расстоянии не более 1 метра от тротуара.

При ходьбе по тротуару велосипед нужно вести рядом с собой по проезжей части дороги.

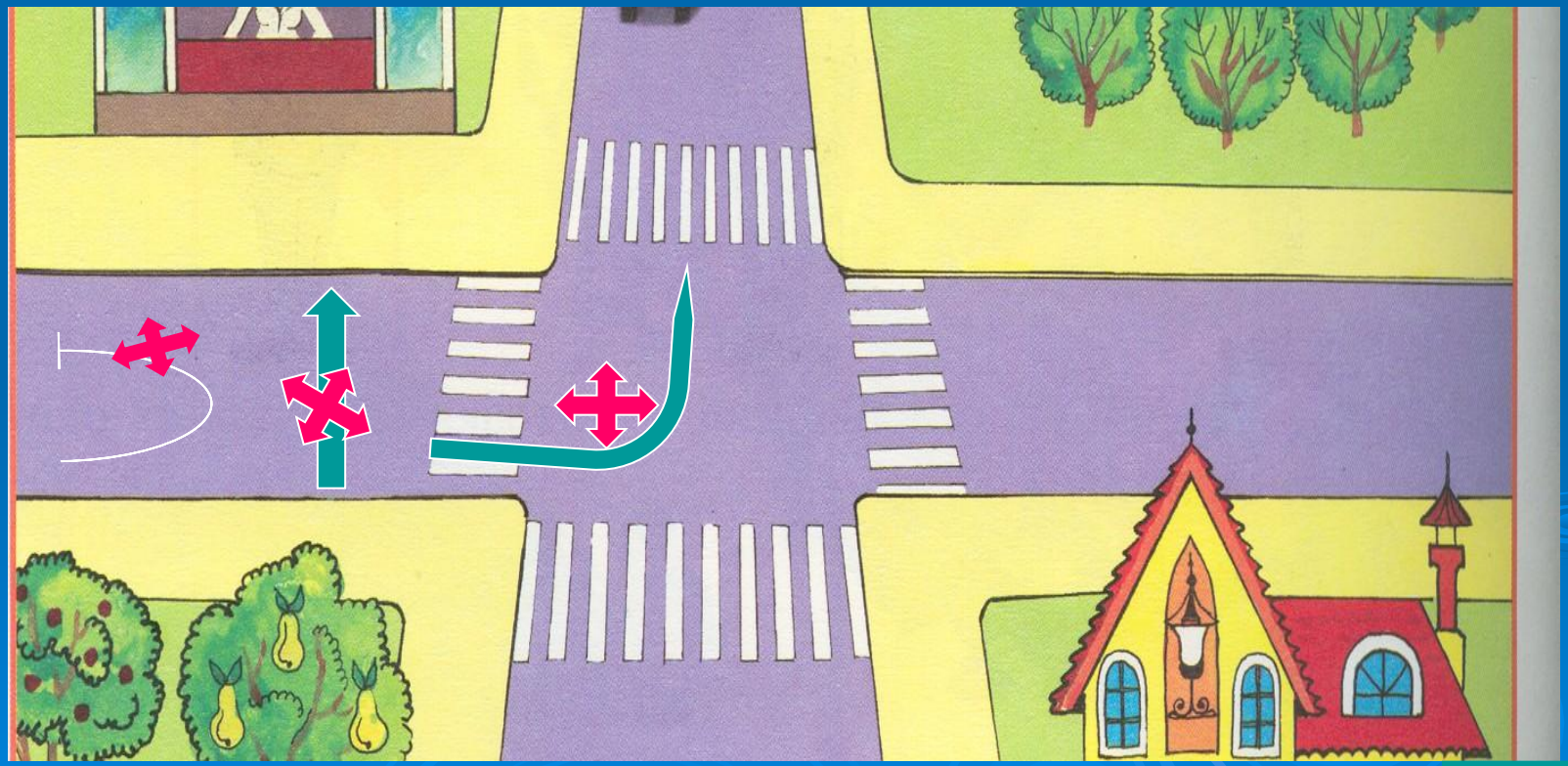

Нельзя пересекать дорогу на велосипеде. Нужно сойти с него и перейти на другую сторону, ведя велосипед рядом с собой за руль. Так же следует поступить и в том случае, если нужно свернуть налево или вернуться назад.

О чем говорят рисунки? К чему это может привести?

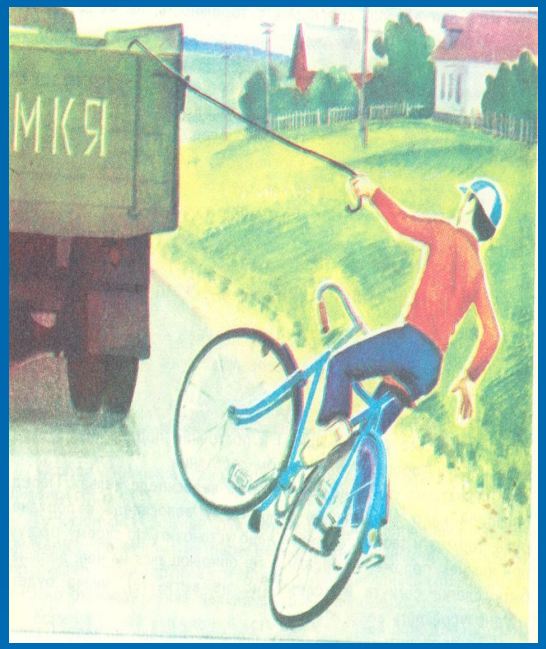

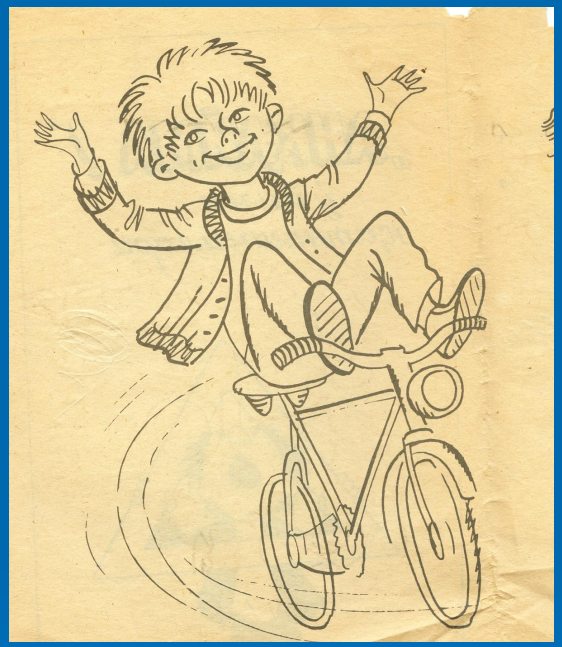

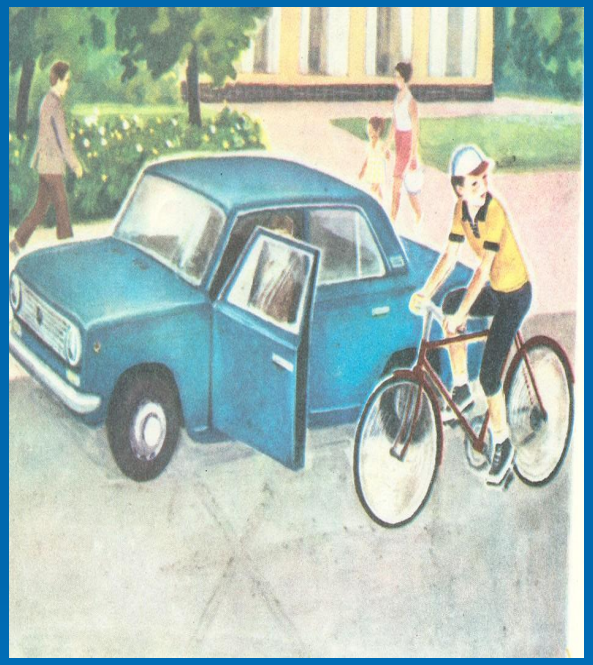

Ни в коем случае во время поездки нельзя выпускать из рук руль, а также держаться за других велосипедистов или проезжающий мимо транспорт.

Внимание!

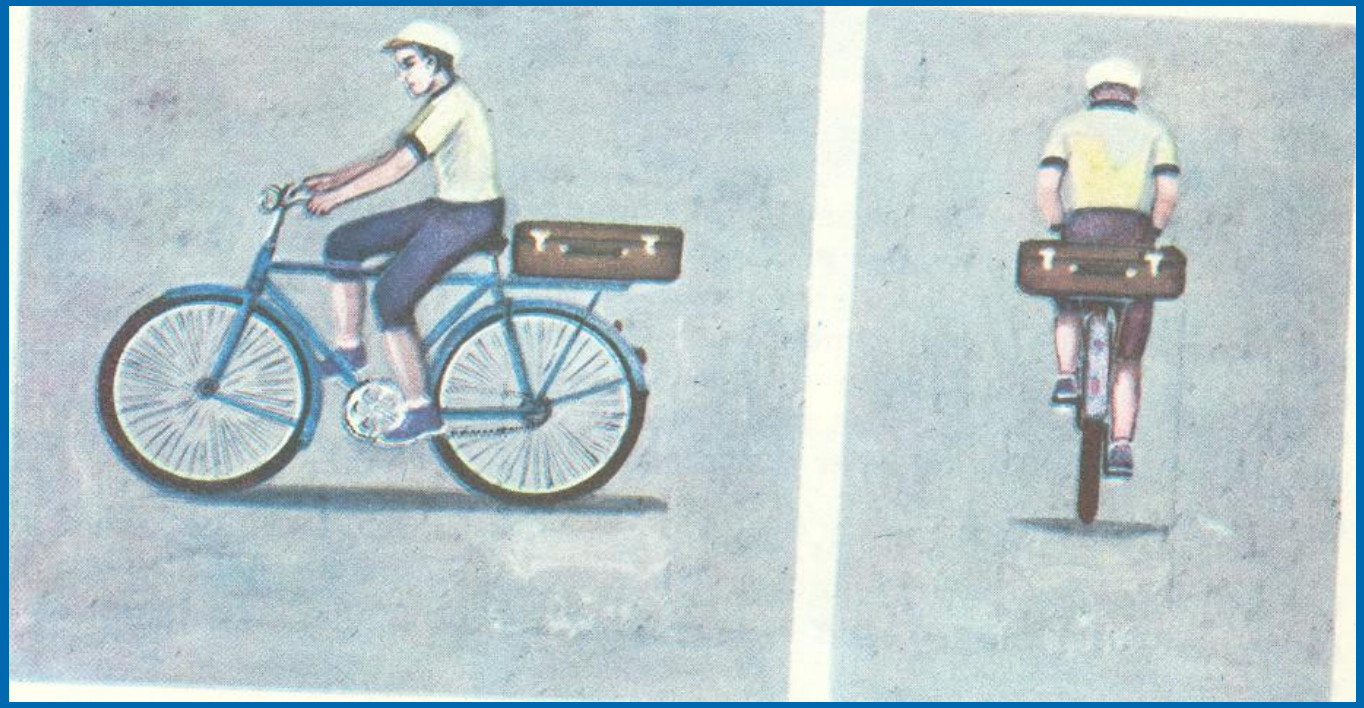

За ***2004 год*** по Лаишевскому району с участием детей произошло 12 дорожно-транспортных происшествий. Из них 3 детей погибло, 11 получили травмы различной тяжести.

За ***2005 год*** произошло 13 дорожно-транспортных происшествий. 14 детей получили травмы различной тяжести. С участием велосипеда произошло 1 ДТП.

4 ребенка виновны в ДТП.

Не следует перевозить вдвоем на одиночном велосипеде длинные предметы, выступающие в сторону более чем на 50 см.

Запрещается ездить вдвоем на одиночном велосипеде.

На каком рисунке правильно показано движение велосипедистов по велосипедной дорожке?

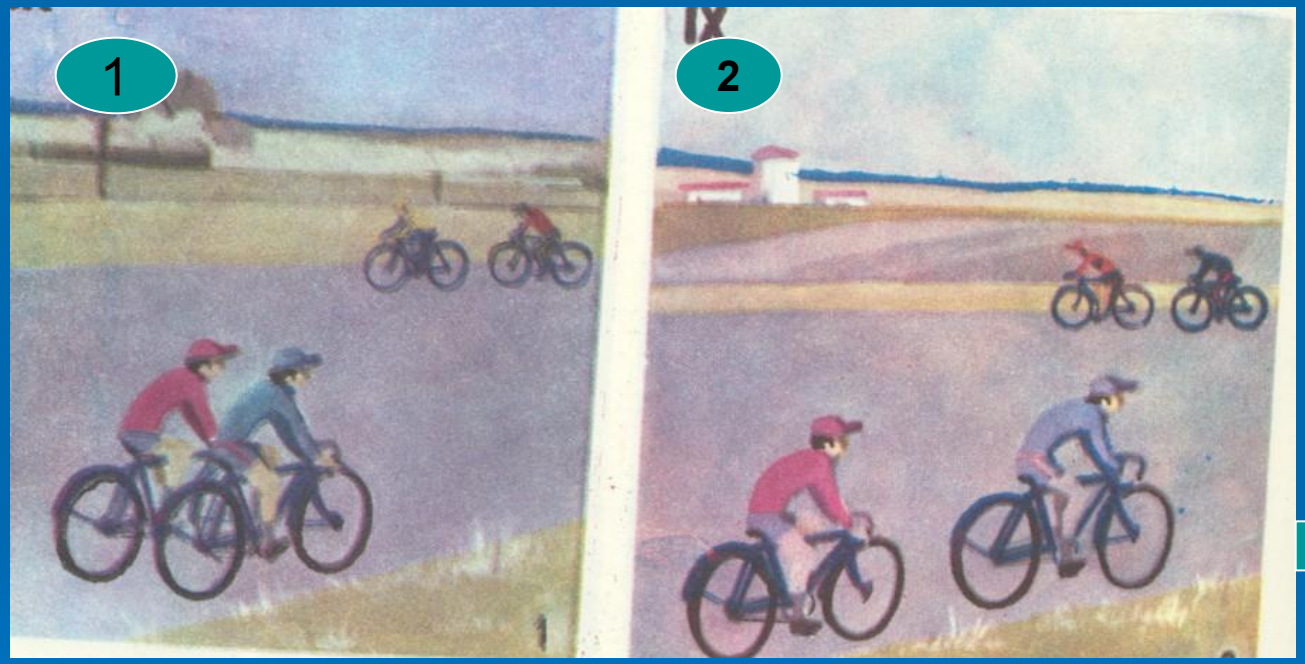

При поездке группами следует двигаться друг за другом на расстоянии не менее чем **2 метра.**

Предупредительные сигналы подаваемые водителем рукой.

а

б

в

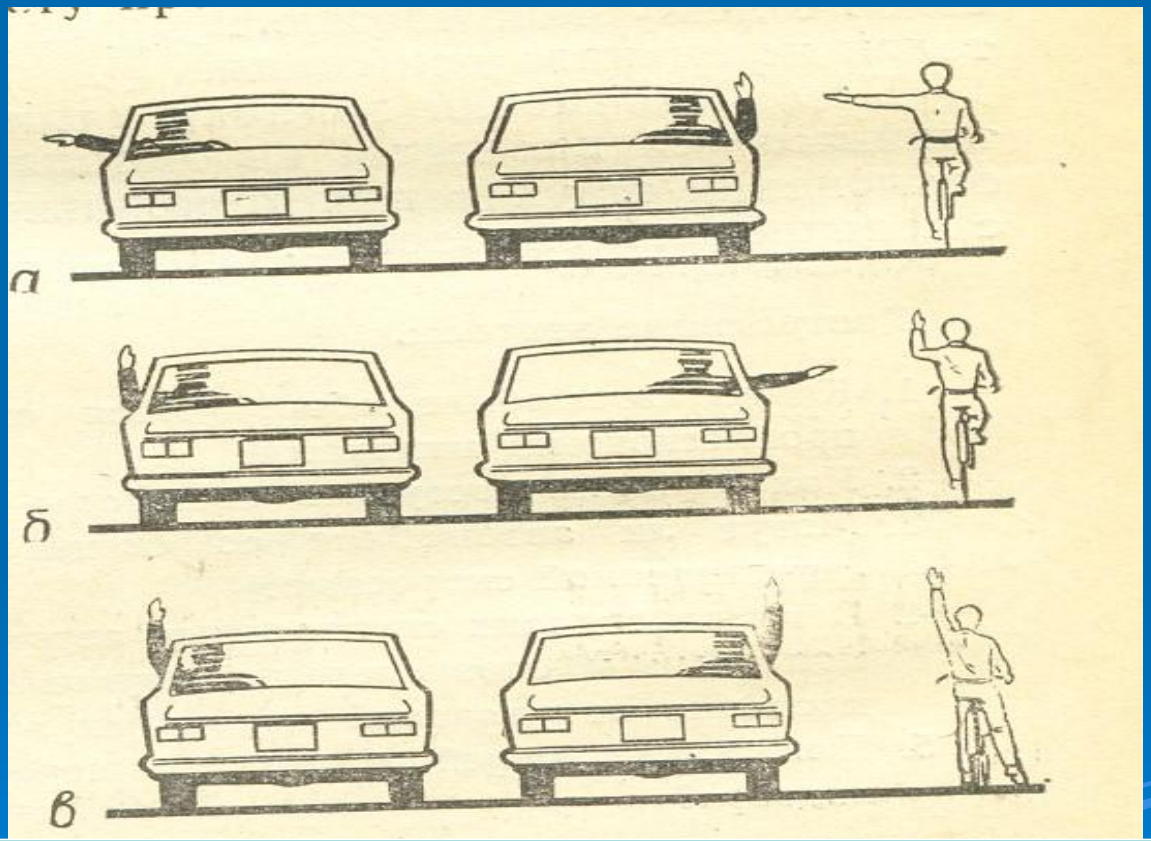

а- сигнал поворота налево; б- сигнал поворота направо; в- сигнал торможения.

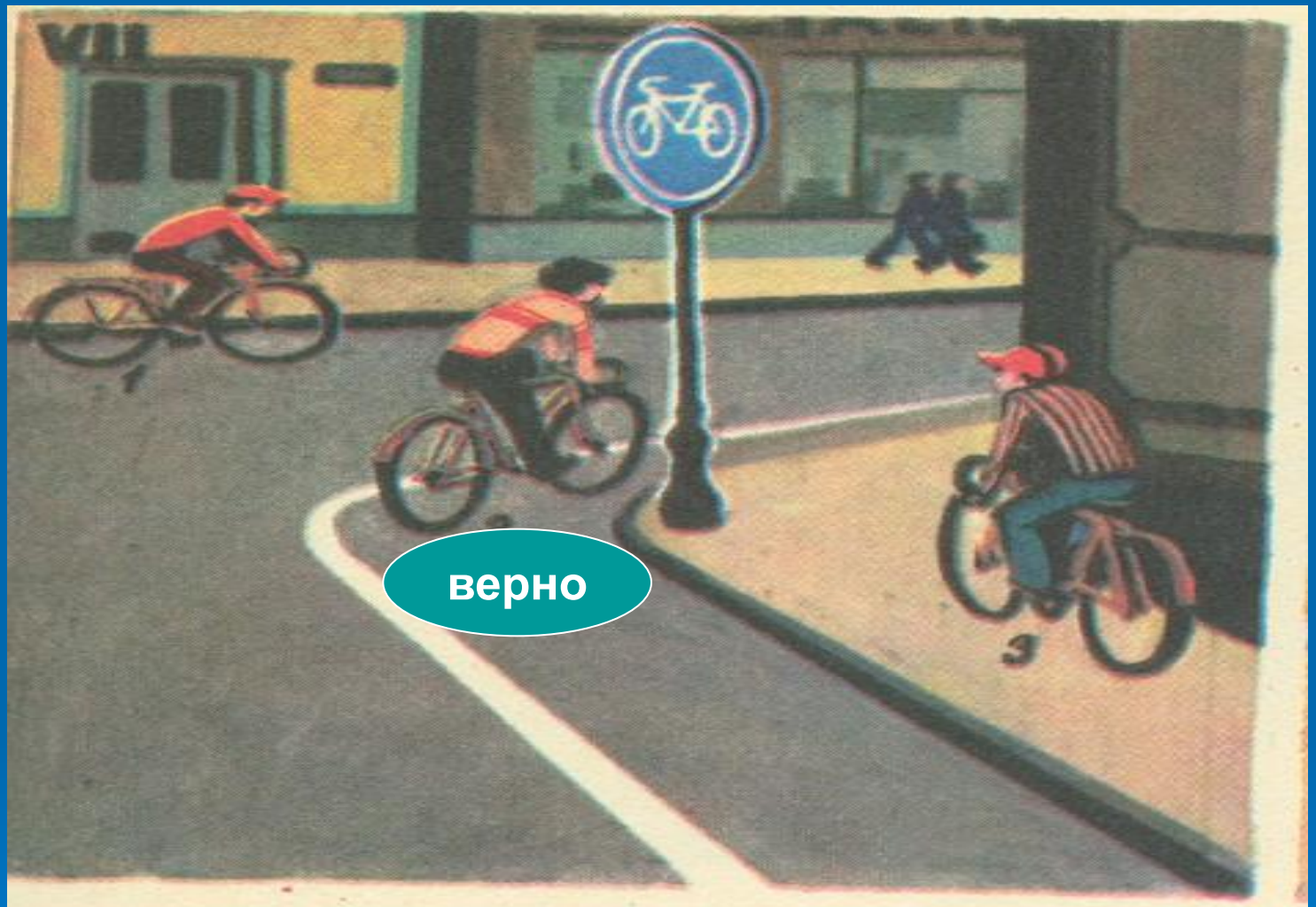

Который из велосипедистов
арушает правила движения, а
то из них едет правильно?

О чем предупреждает велосипедист?

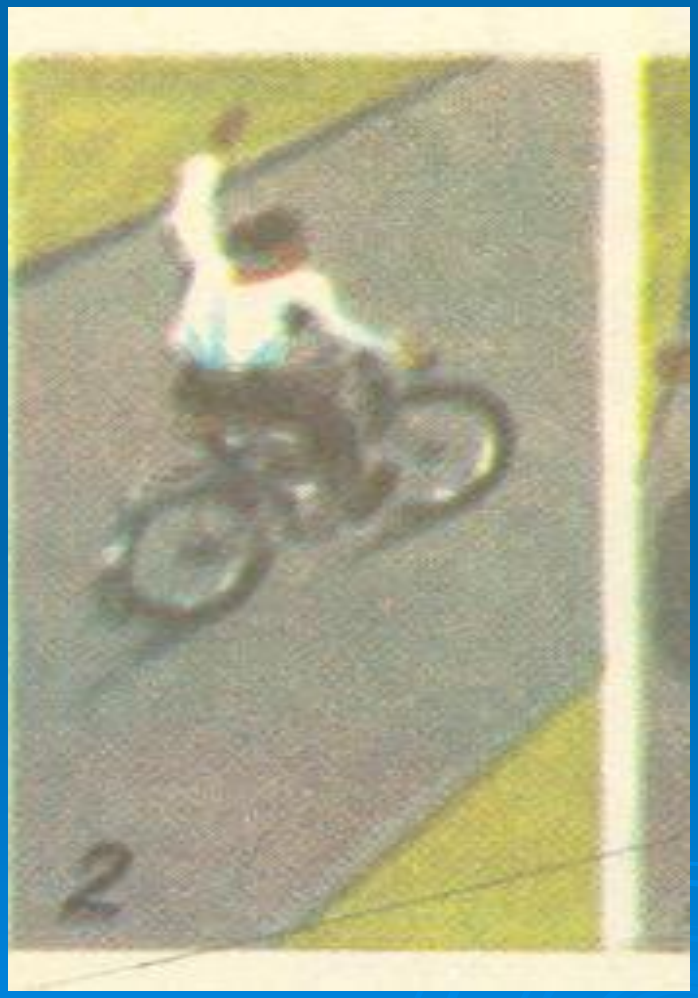

Велосипедист предупреждает об остановке.

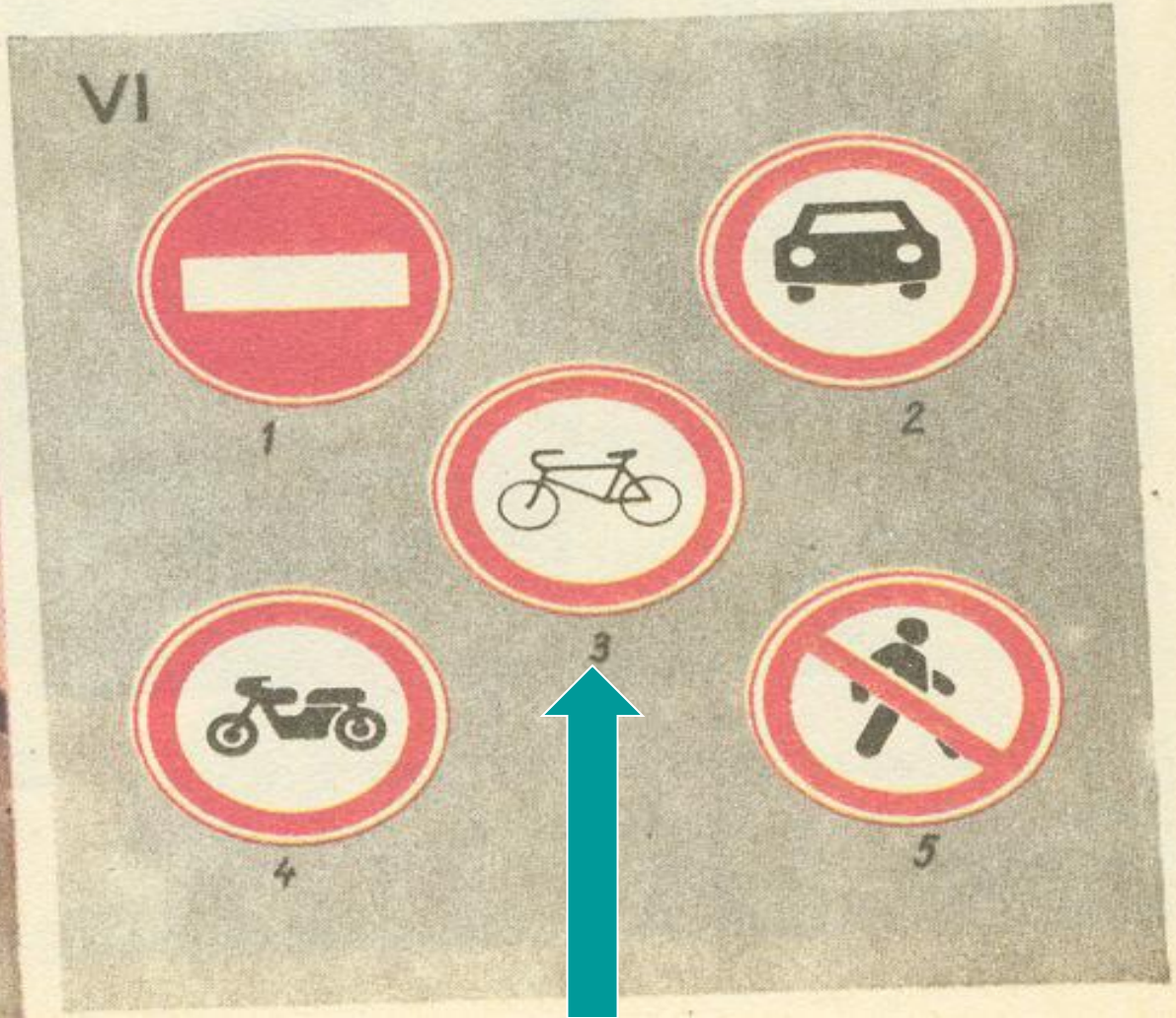

Какие из указанных здесь знаков запрещают движение велосипедисту?

В каких случаях устанавливают эти знаки?

Правил дорожных на свете немало,

Все бы их выучить нам не мешало,

Но основное из правил движения

Знать как таблицу должны умножения.

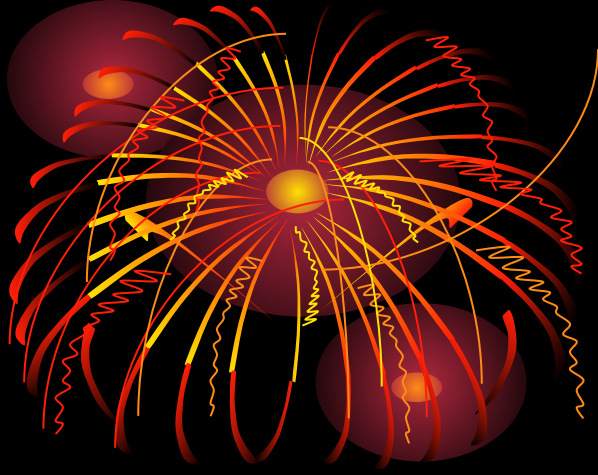

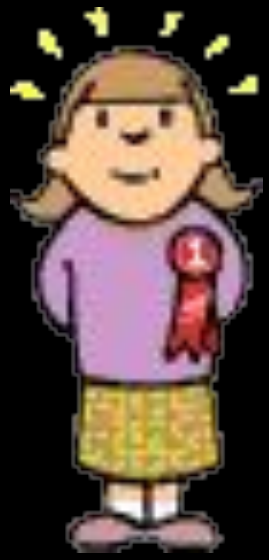