Исследовательские задания для учащихся на уроках математики

5 класс

«Изменение суммы и разности натуральных чисел»

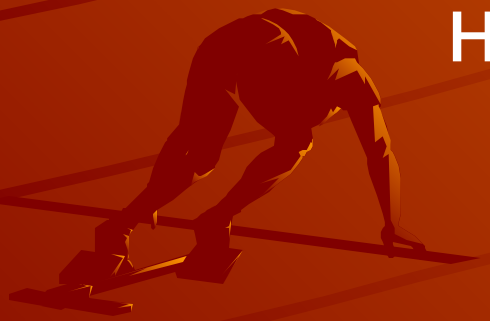

Таблица 1

1 слагаемое	20	21	23	26	30	35
2 слагаемое	32	32	32	32	32	32
Сумма						

6 класс

«Делимость произведения»

Выяснить делится ли следующие произведения на 5:

а) 25 • 13; в) 339 • 25;
б) 76 • 20; г) 1237 • 5235.

Длинна окружности

C, длина окр-ти						
d, диаметр						
$\frac{C}{d}$						

7 класс

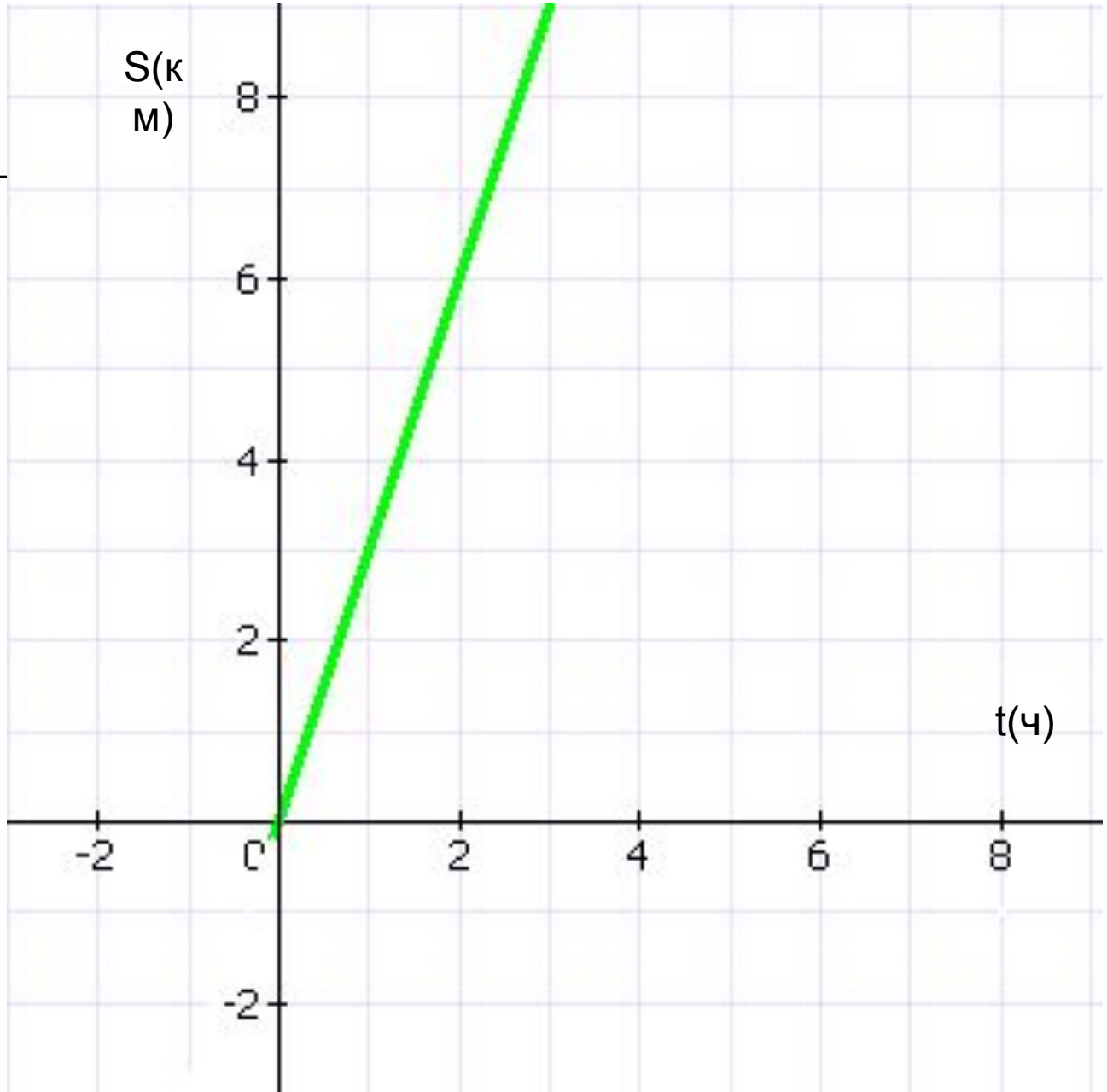

«Исследование зависимости расстояния от времени и условия построения графиков данной зависимости».

V=3

км/ч

«Исследование взаимного расположения графиков обратной пропорциональности »

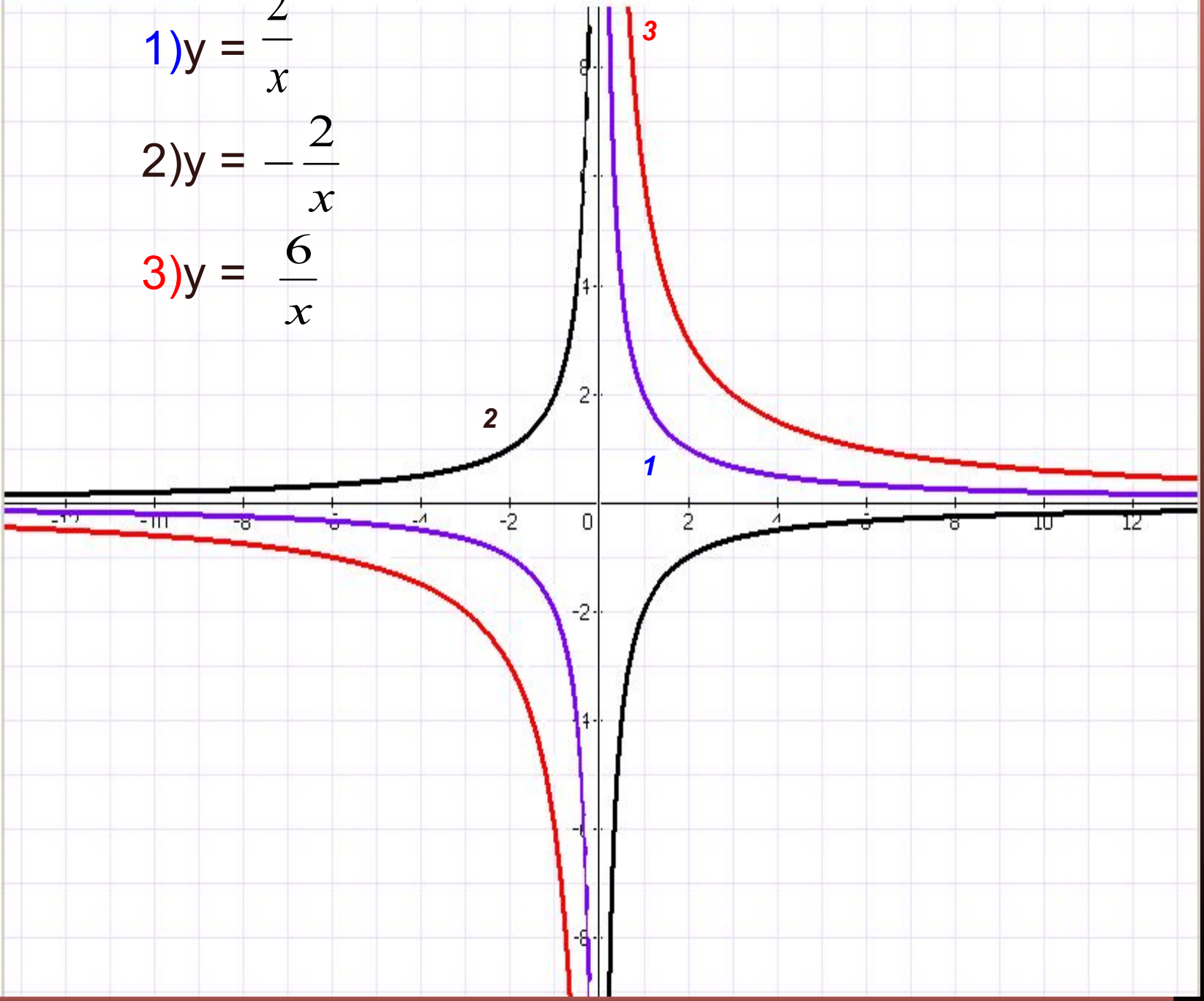

1) $y = \frac{2}{x}$

2) $y = -\frac{2}{x}$

3) $y = \frac{6}{x}$

«Дробно-линейные функции и построение графиков »

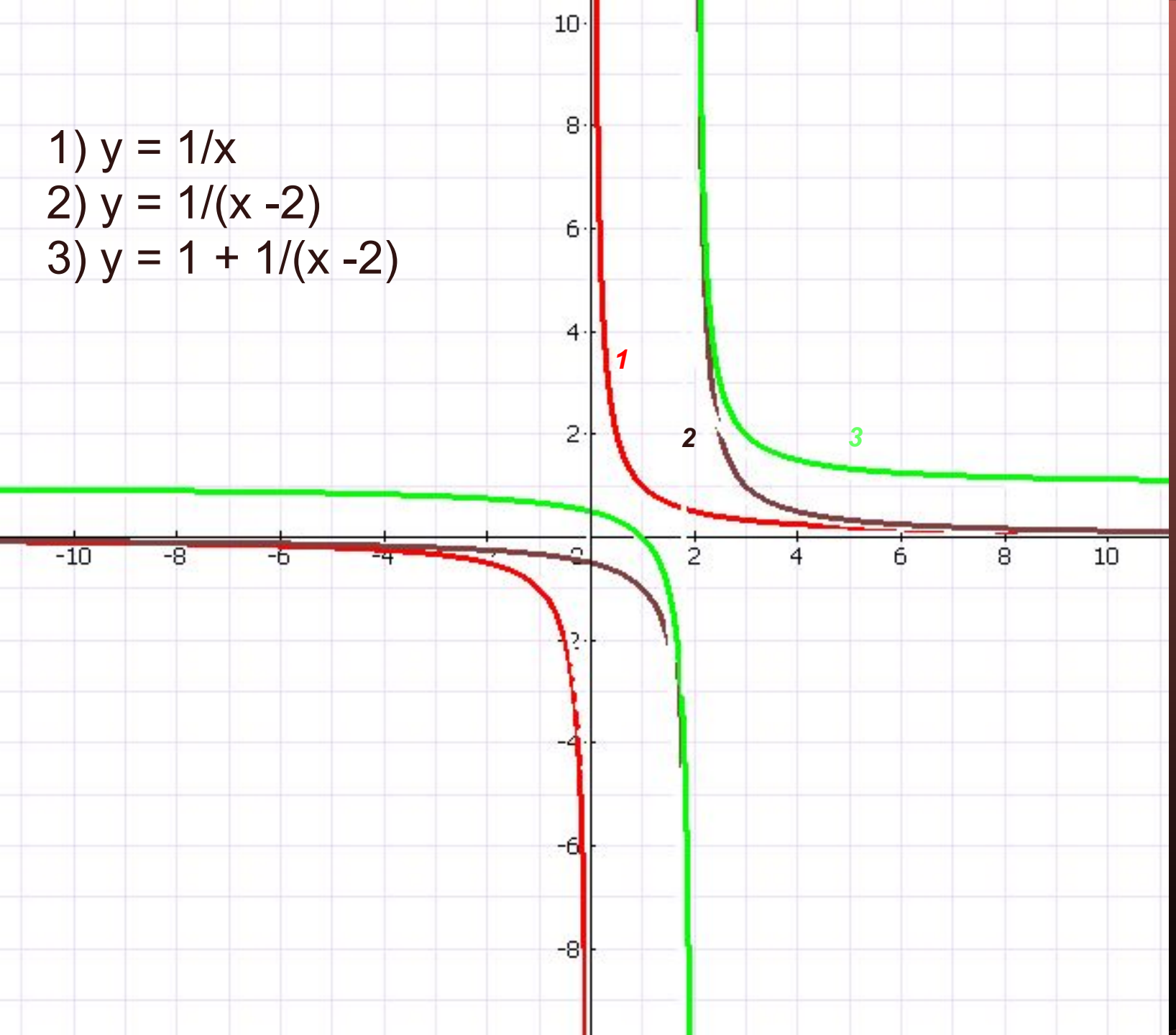

1) y = 1/x
2) y = 1/(x -2)
3) y = 1 + 1/(x -2)

«Сдвиг графика функции $y=ax^2$ вдоль осей координат »

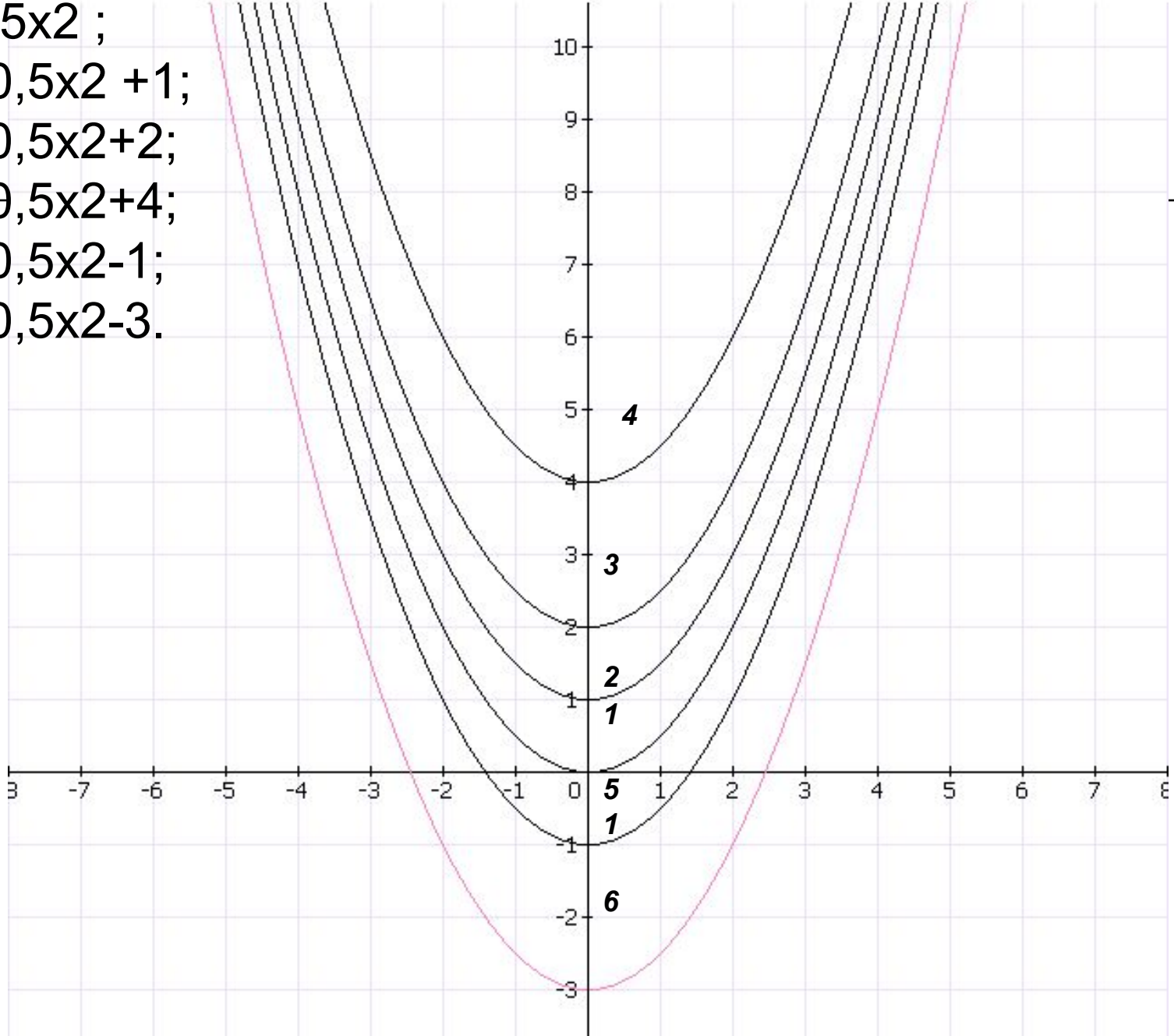

Сдвиг графика функции $y=ax^2$ вдоль оси оу

1) y=0,5x2 ;

2) y = 0,5x2 +1;

3) y = 0,5x2+2;

4) ~~y = 0~~,5x2+4;

5) y = 0,5x2-1;

6) y = 0,5x2-3.

Задача - исследование

График функции

$y=ax^2+bx+c$

Исследуйте, как влияет на график изменение одного из коэффициентов a,b и c в уравнении параболы. Для этого:

1)в одной системе координат начертите параболы $y=x^2-4x+c$ для c=0;1;2;4 и c=-1;-2;-4;

2) в одной системе координат начертите параболы $y=x^2+bx+4$ для b=0;1;4;5 и c=-1;-4;-5;

3) в одной системе координат начертите параболы $y=ax^2+4x-5$ для a=0,5;1;2;3.

1)

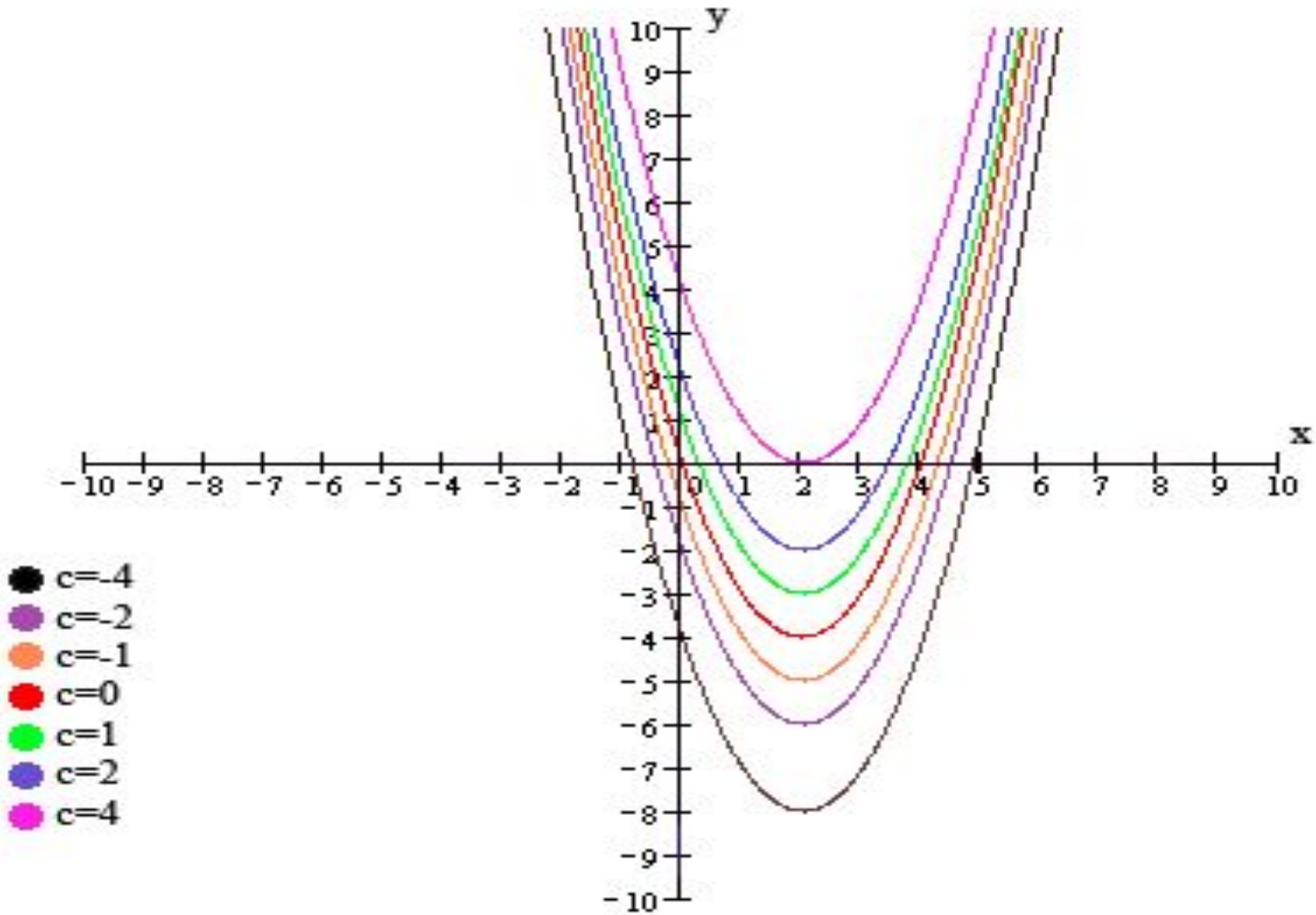

в одной системе координат начертите параболы $y=x^2-4x+c$ для c=0;1;2;4 и c=-1;-2;-4;

2)

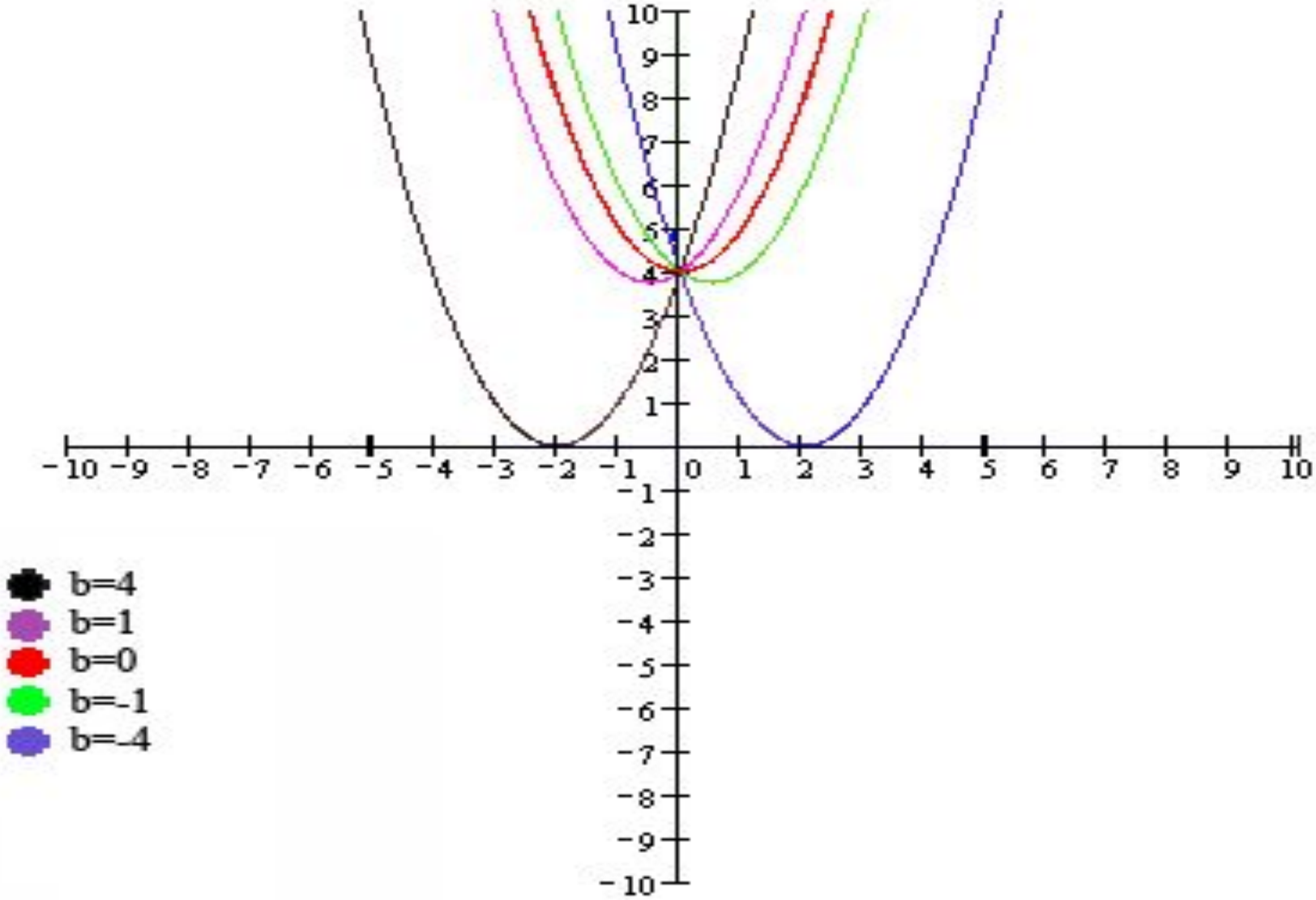

в одной системе координат начертите параболы $y=x^2+bx+4$ для b=0;1;4;5 и c=-1;-4;-5;

3)

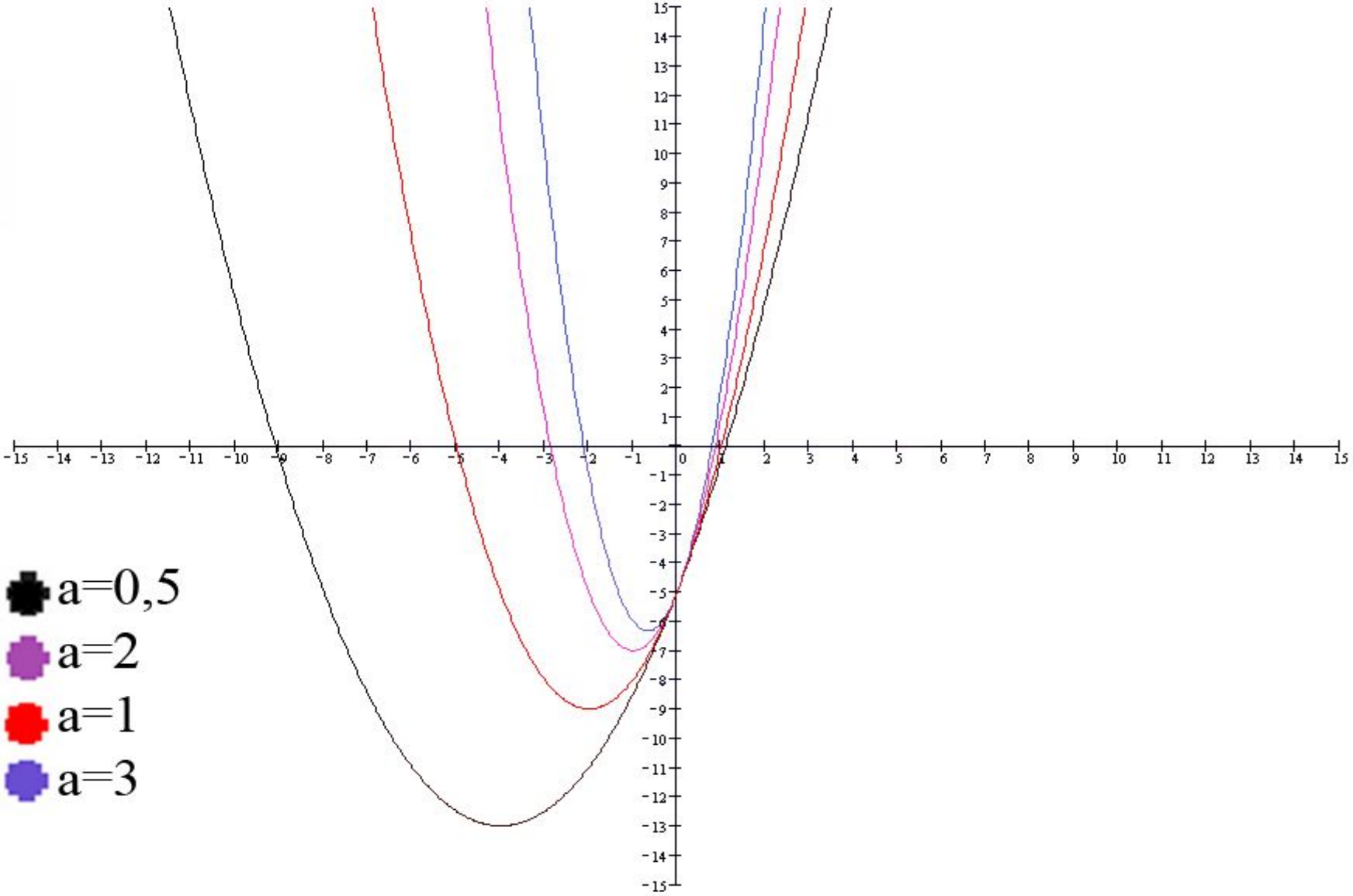

в одной системе координат начертите параболы $y=ax^2+4x-5$ для $a=0,5;1;2;3$.