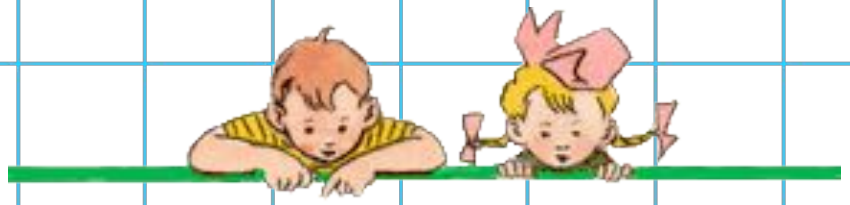

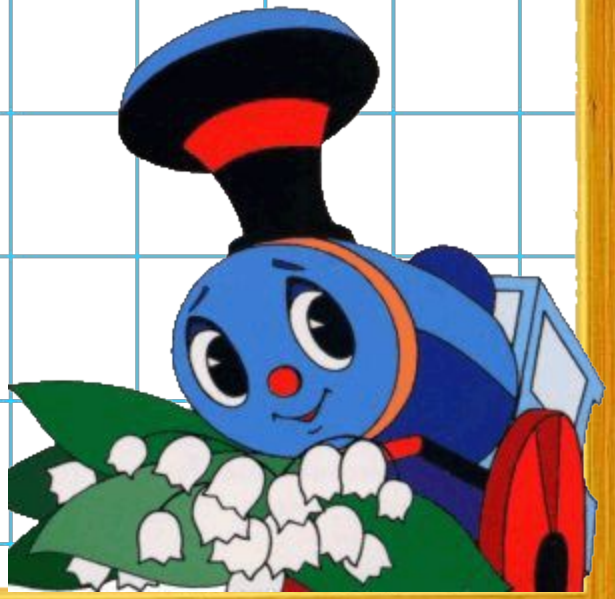

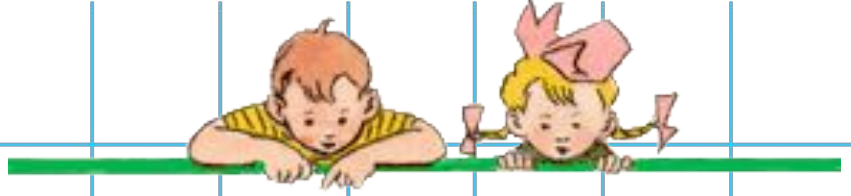

Цели урока:

- *Познакомить со знаками «< » «>»; с понятием неравенство;*
- *Учиться сравнивать числа с помощью знаков «< » «>».*

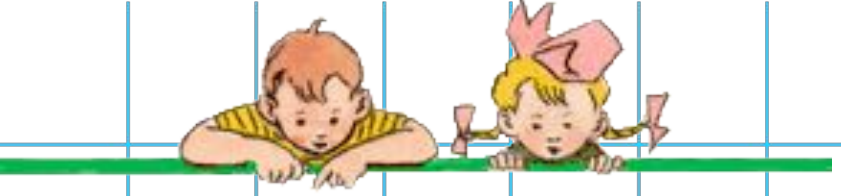

В математике вместо слова *«больше»* между числами ставят знак **«>»**, а вместо слова *«меньше»* – знак **«< »**.

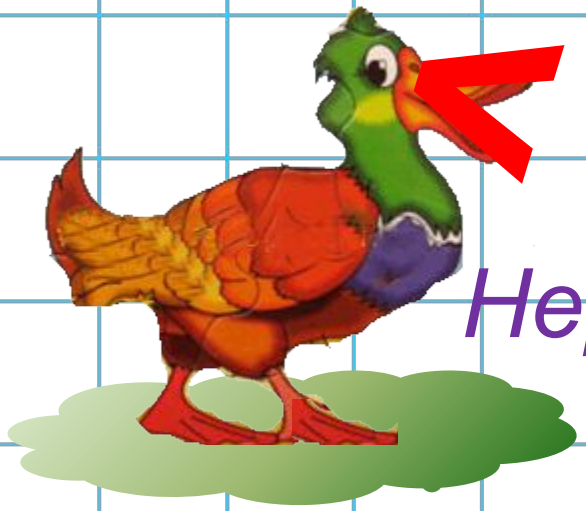

Неравенство

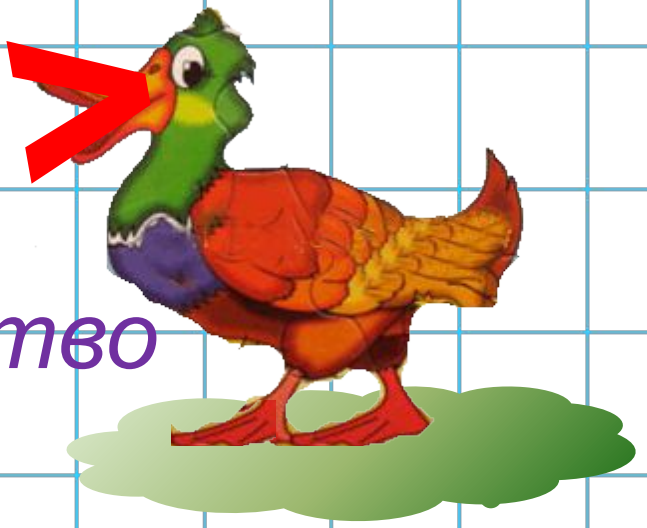

Уголок знака всегда указывает на <u>меньшее</u> число.

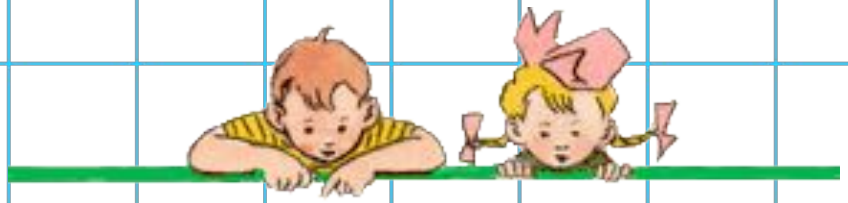

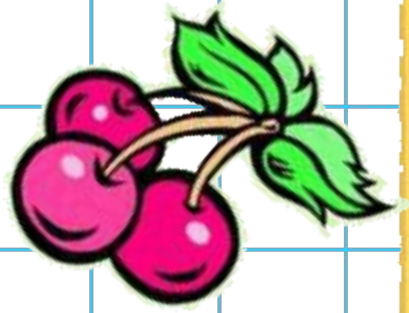

Работаем с предметами.

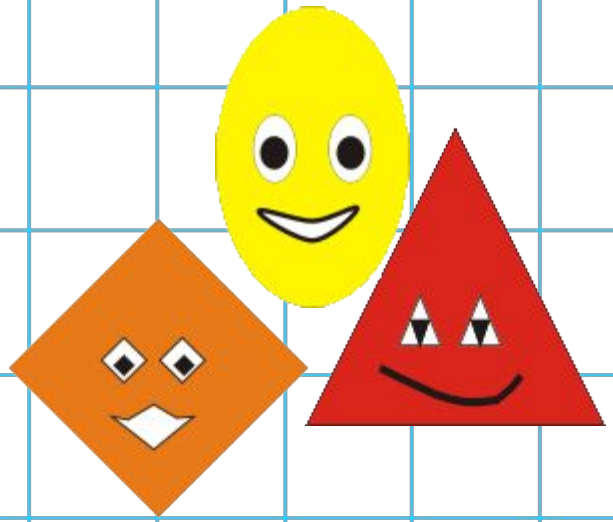

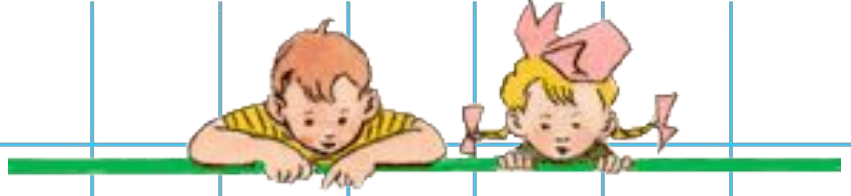

Сравни. Какой предмет больше?

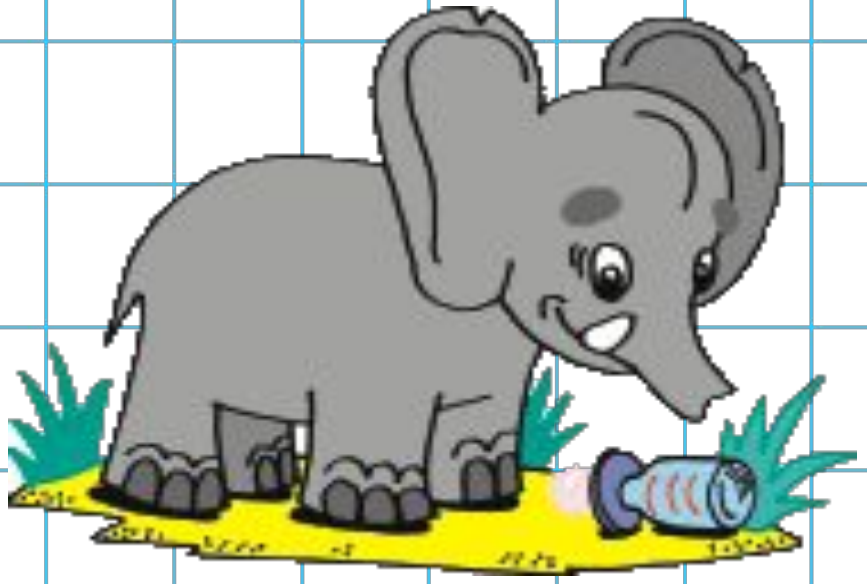

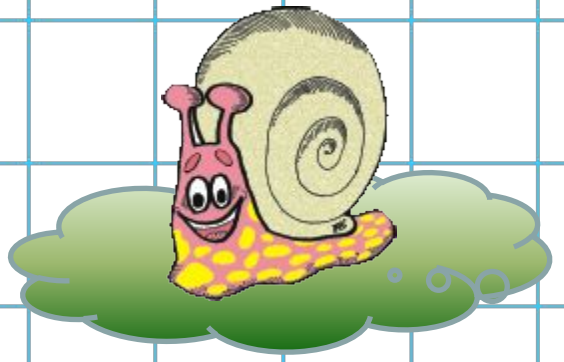

> <

Нажми на знак

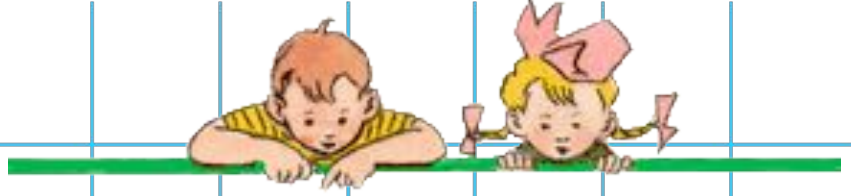

Сравни. Какой предмет меньше?

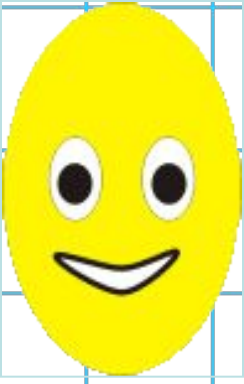

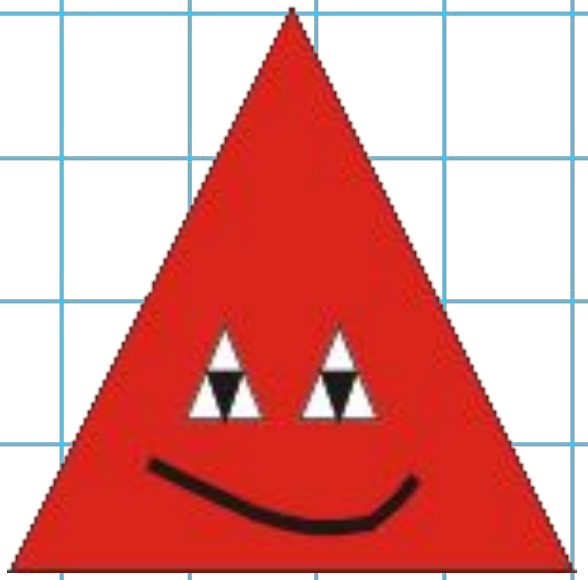

> <

Нажми на знак

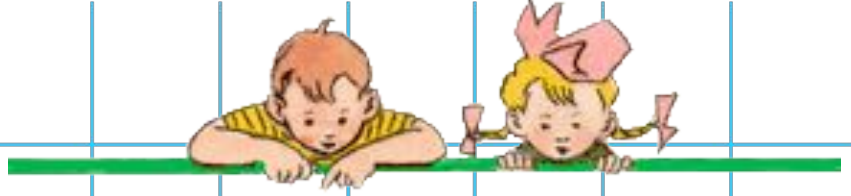

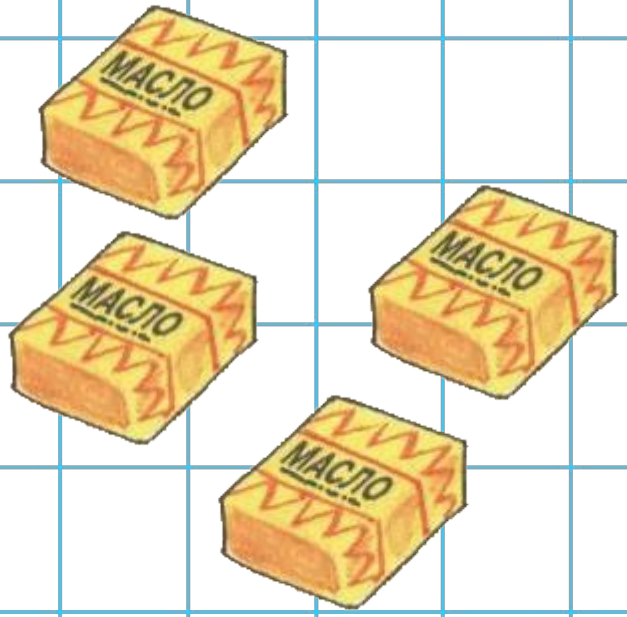

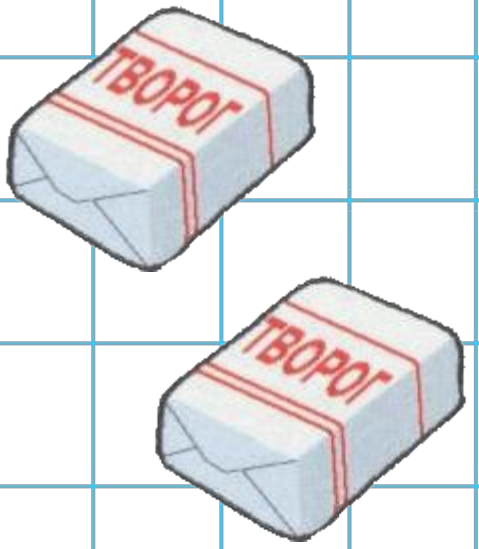

Сравни количество предметов на картинках.
Подбери правильный знак.

> <

Нажми на знак

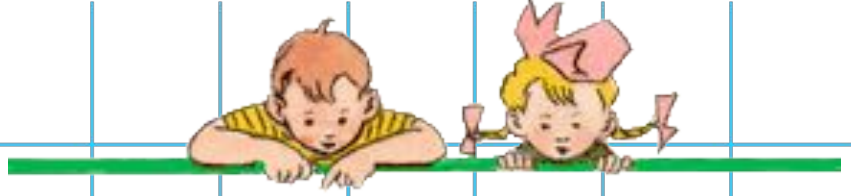

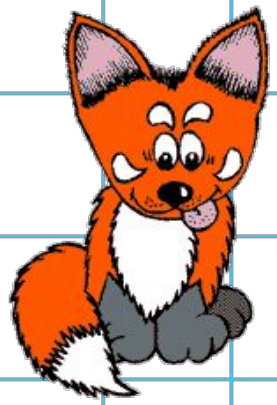

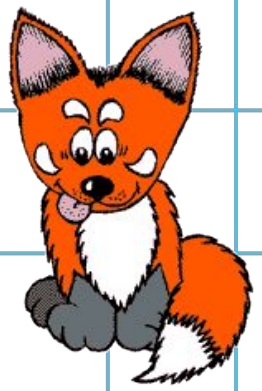

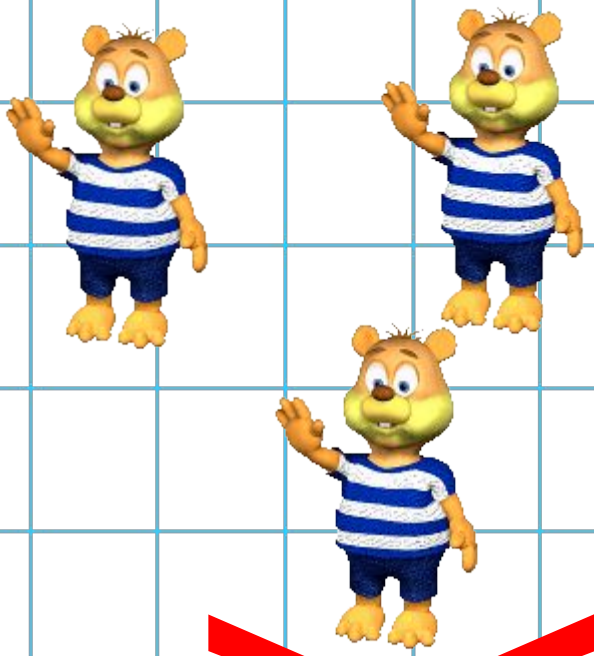

Сравни количество предметов на картинках.
Подбери правильный знак.

> <

Нажми на знак

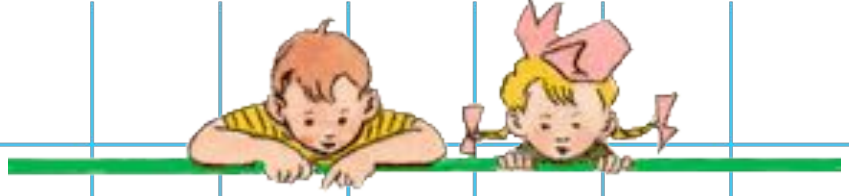

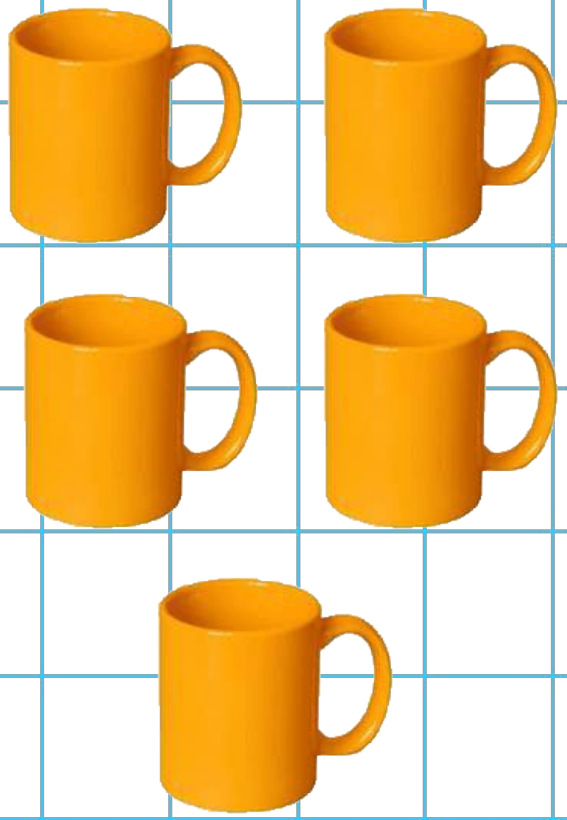

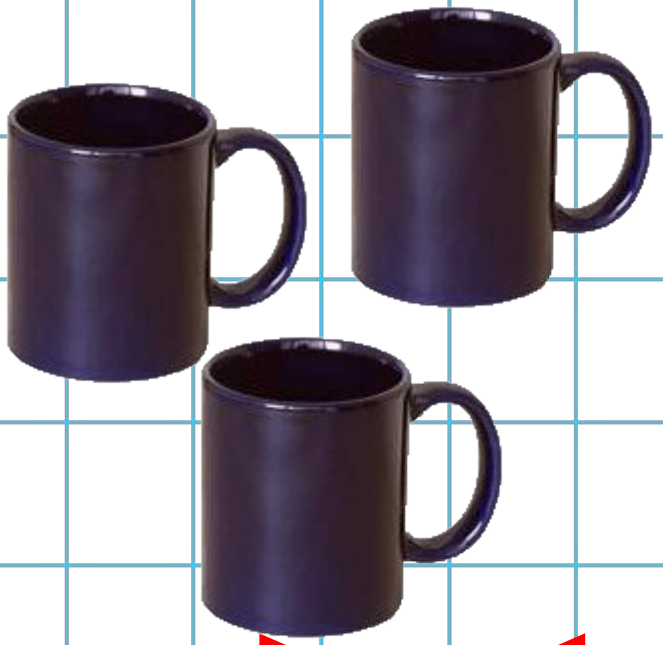

Сравни количество предметов на картинках.
Подбери правильный знак.

> <

Нажми на знак

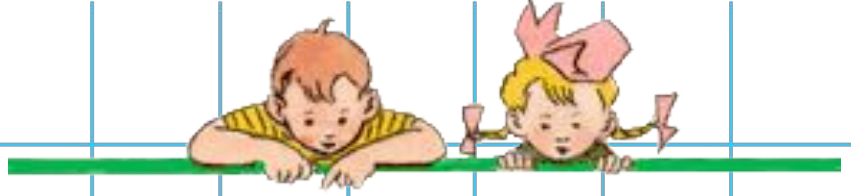

Сравни количество предметов на картинках.
Подбери правильный знак.

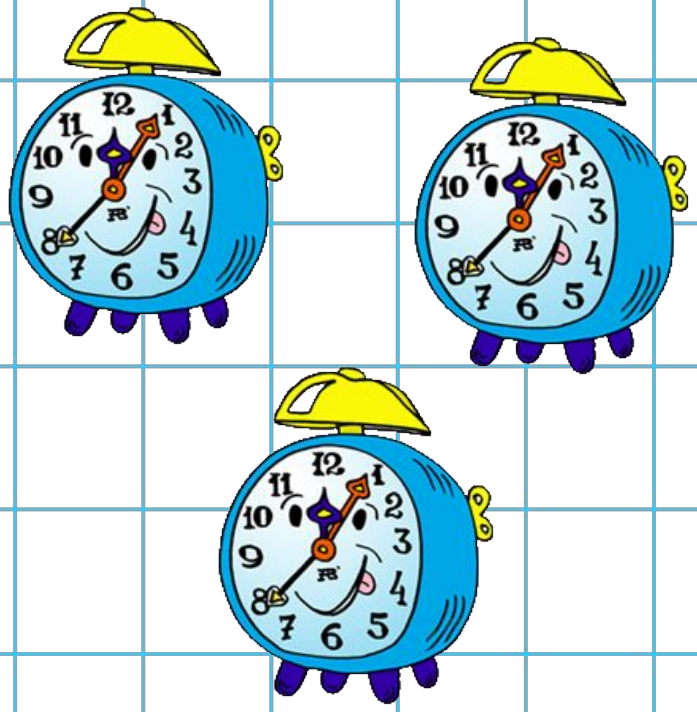

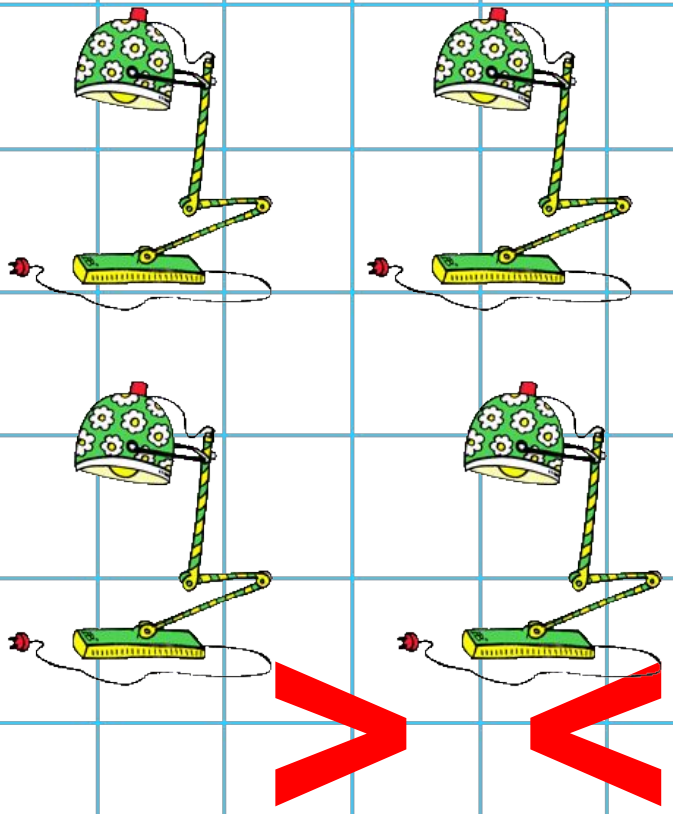

Нажми на знак

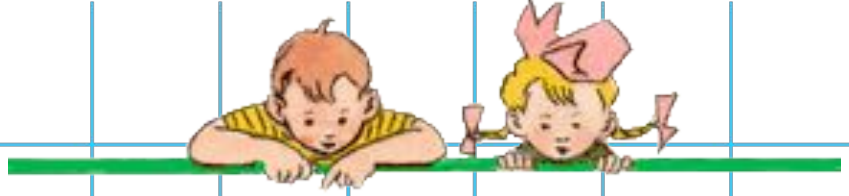

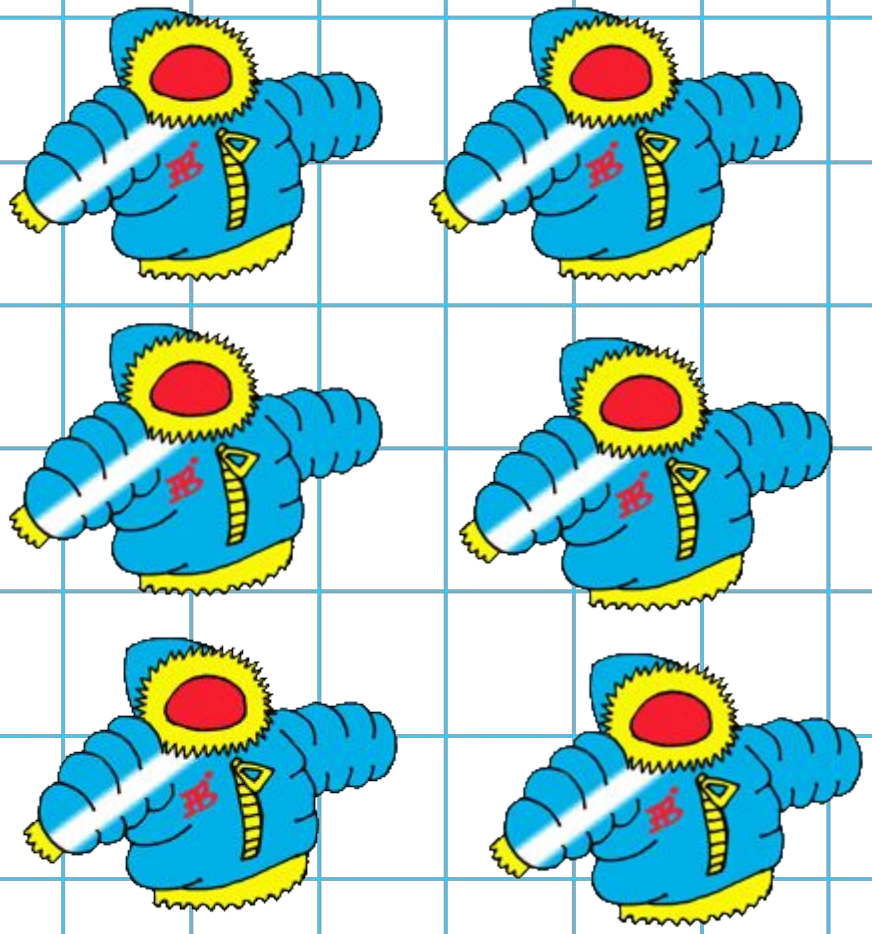

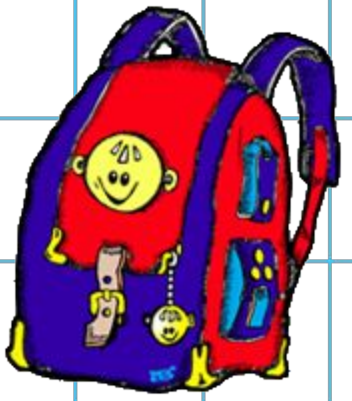

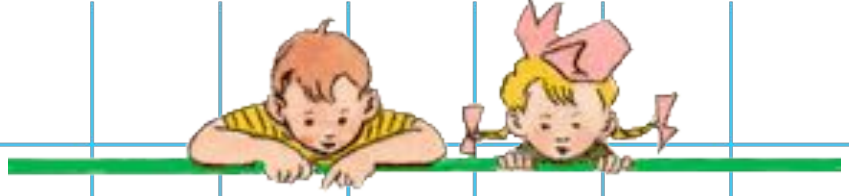

Сравни количество предметов на картинках.
Подбери правильный знак.

< >

Нажми на знак

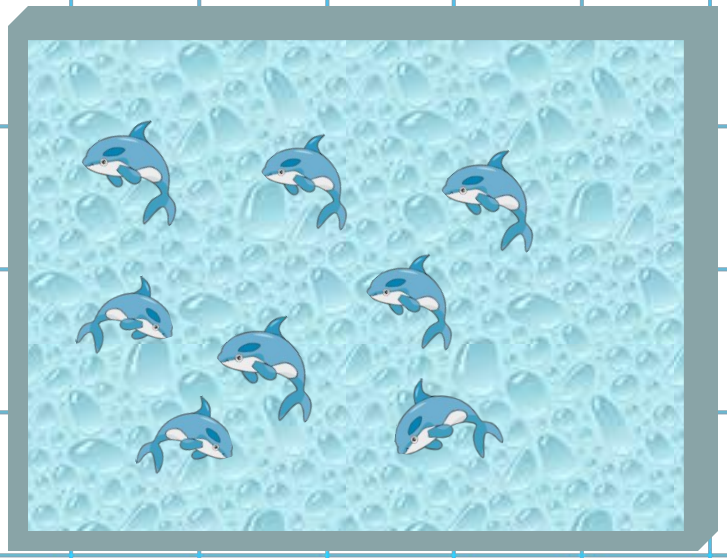

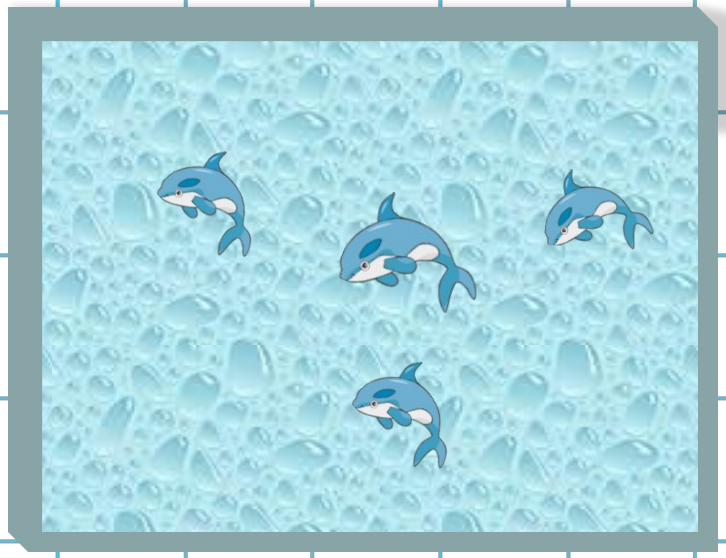

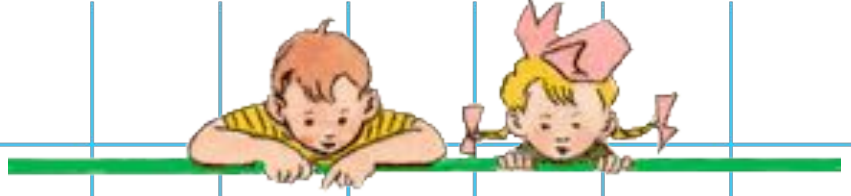

Сравни количество предметов на картинках.
Подбери правильный знак.

> <

Нажми на знак

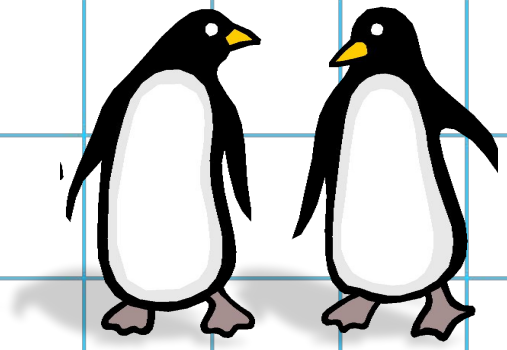

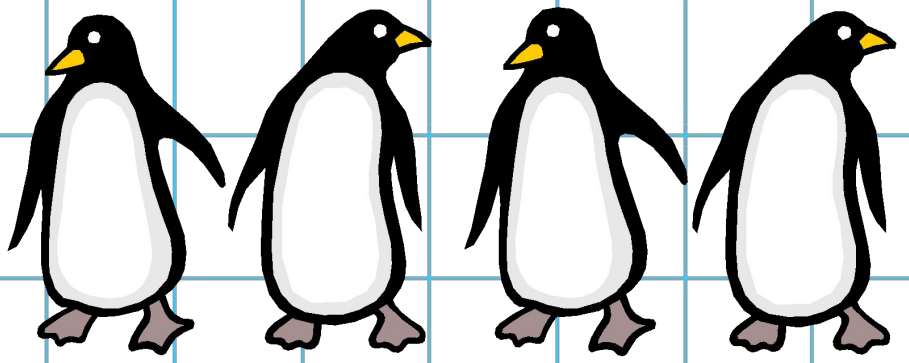

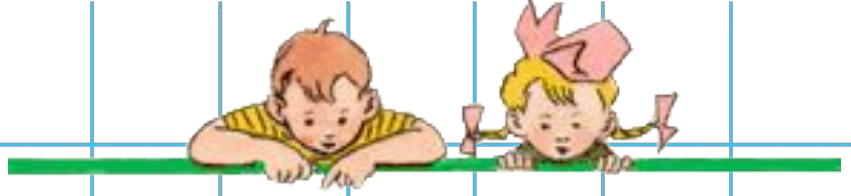

Сравни количество предметов на картинках.
Подбери правильный знак.

> <

Нажми на знак

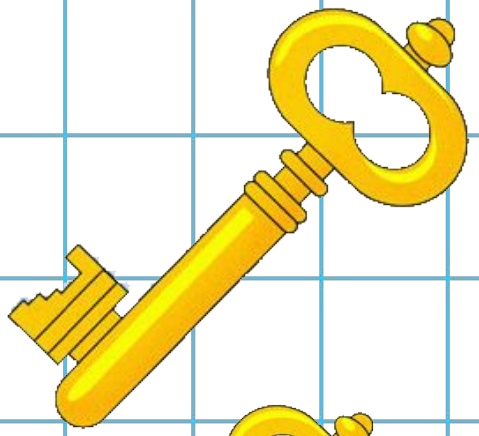

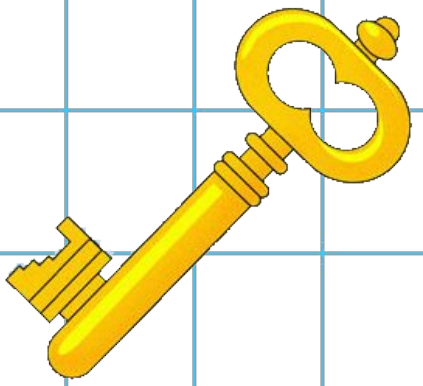

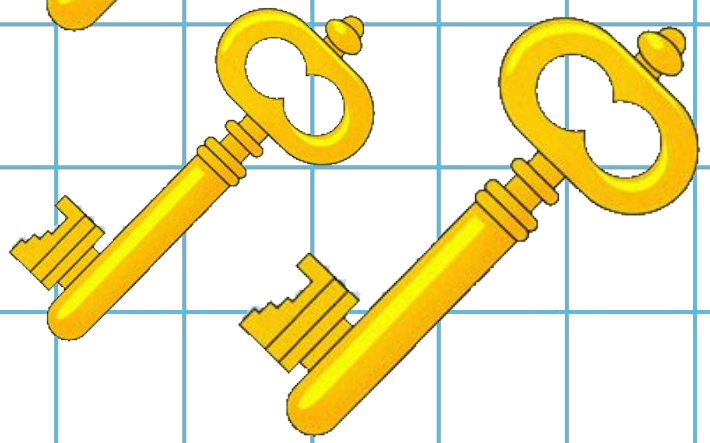

Сравни количество предметов на картинках.
Подбери правильный знак.

> <

Нажми на знак

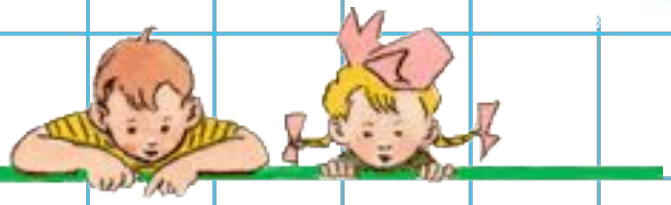

9 2 1

6 4

Работаем с числами.

5

8 0 7 3

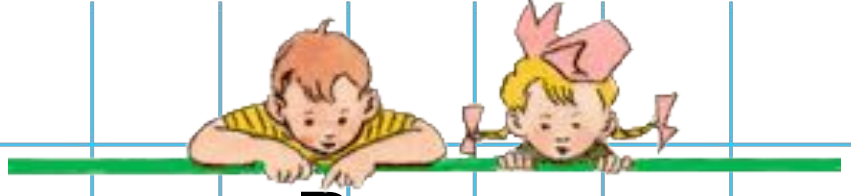

Рассмотрите числовой луч.

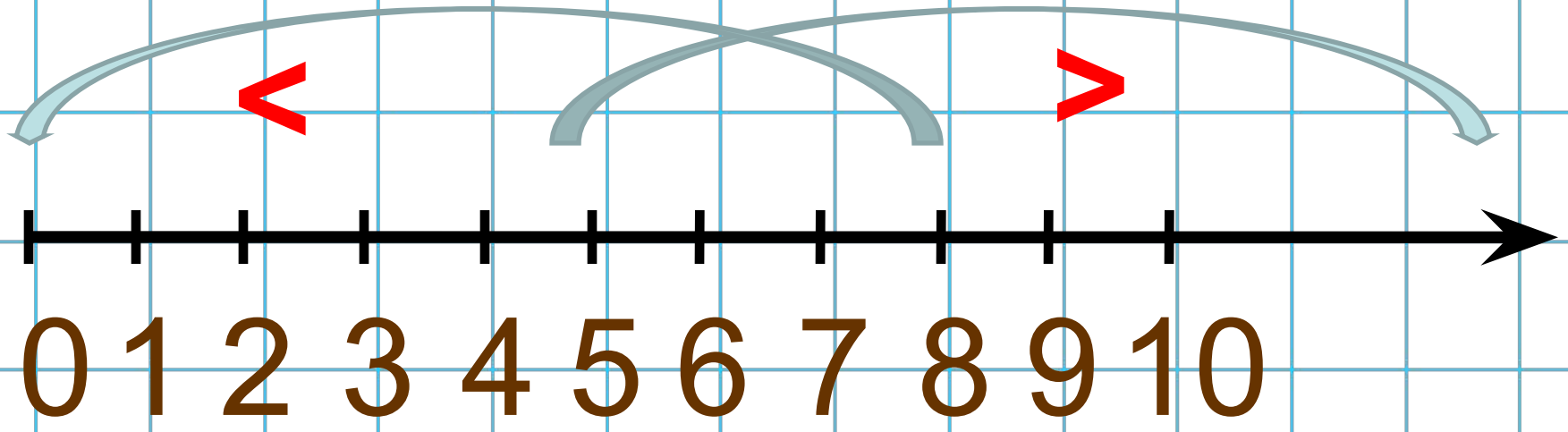

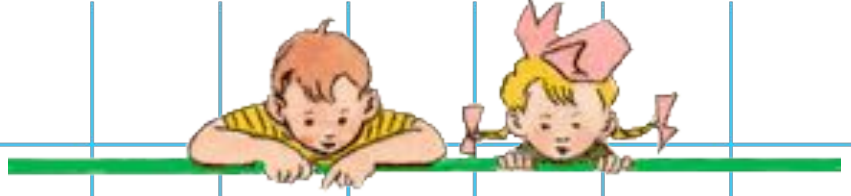

Запомни: Чем ближе число к нулю, тем оно меньше.

Соответственно, чем дальше число от нуля, тем оно больше

Рассмотри запись. Замени слова «больше» и «меньше» на знаки «<» «>»

5 < 6

7 > 3

6 > 0

3 < 7

2 < 9

9 > 7

Выражения, в которых используются знаки «< » «>» называют – неравенствами.

Нажми на число

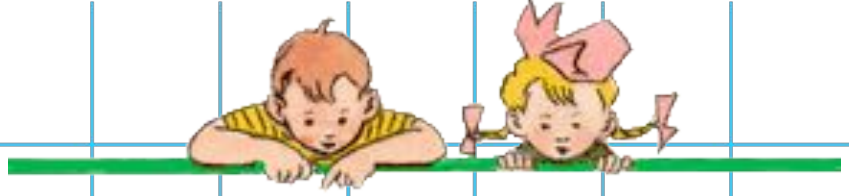

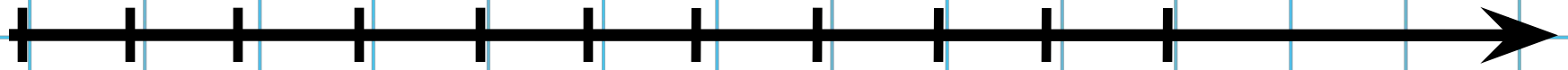

0 1 2 3 4 5 6 7 8 9 1 0

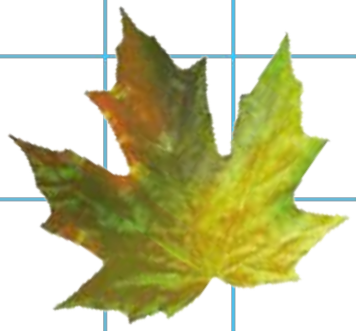

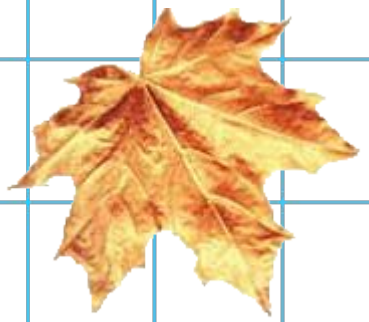

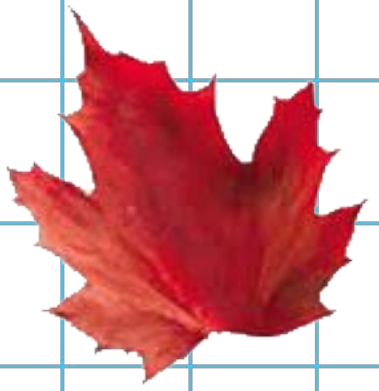

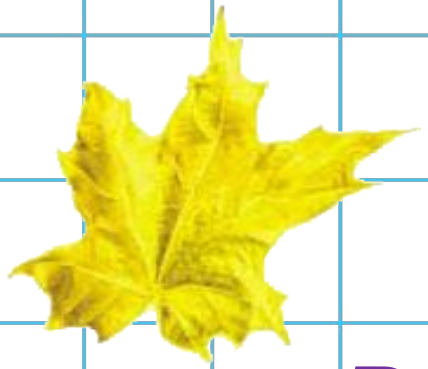

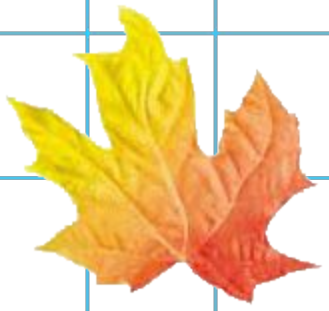

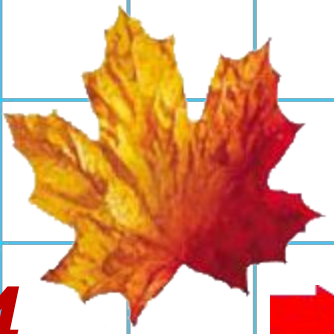

Выбери числа больше 4

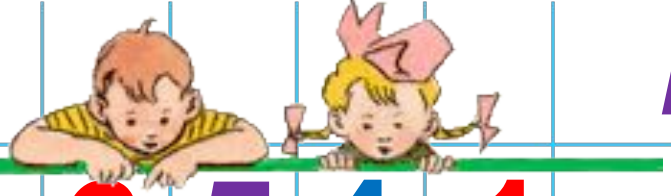

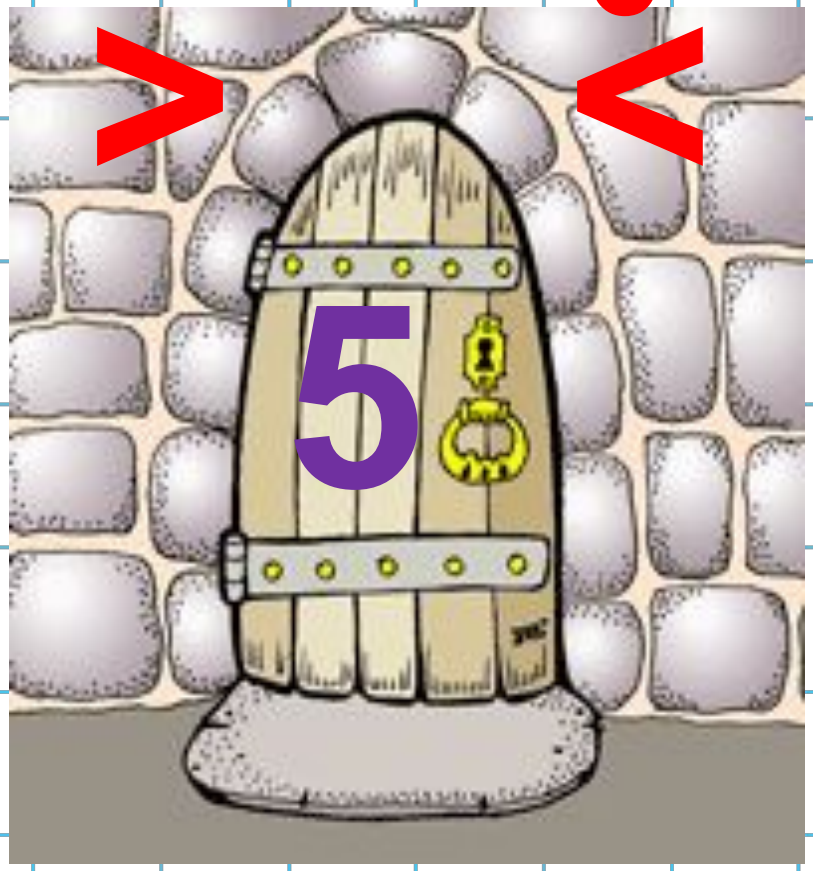

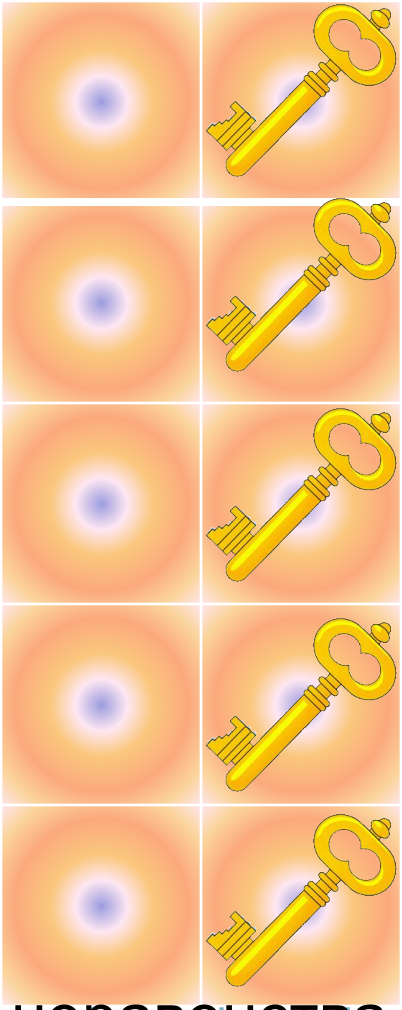

Подбери ключи к двери.

8 1 6 5 4 1 2 7 0 3 9

Нажми на число

Для этого выбери числа меньше **5**.

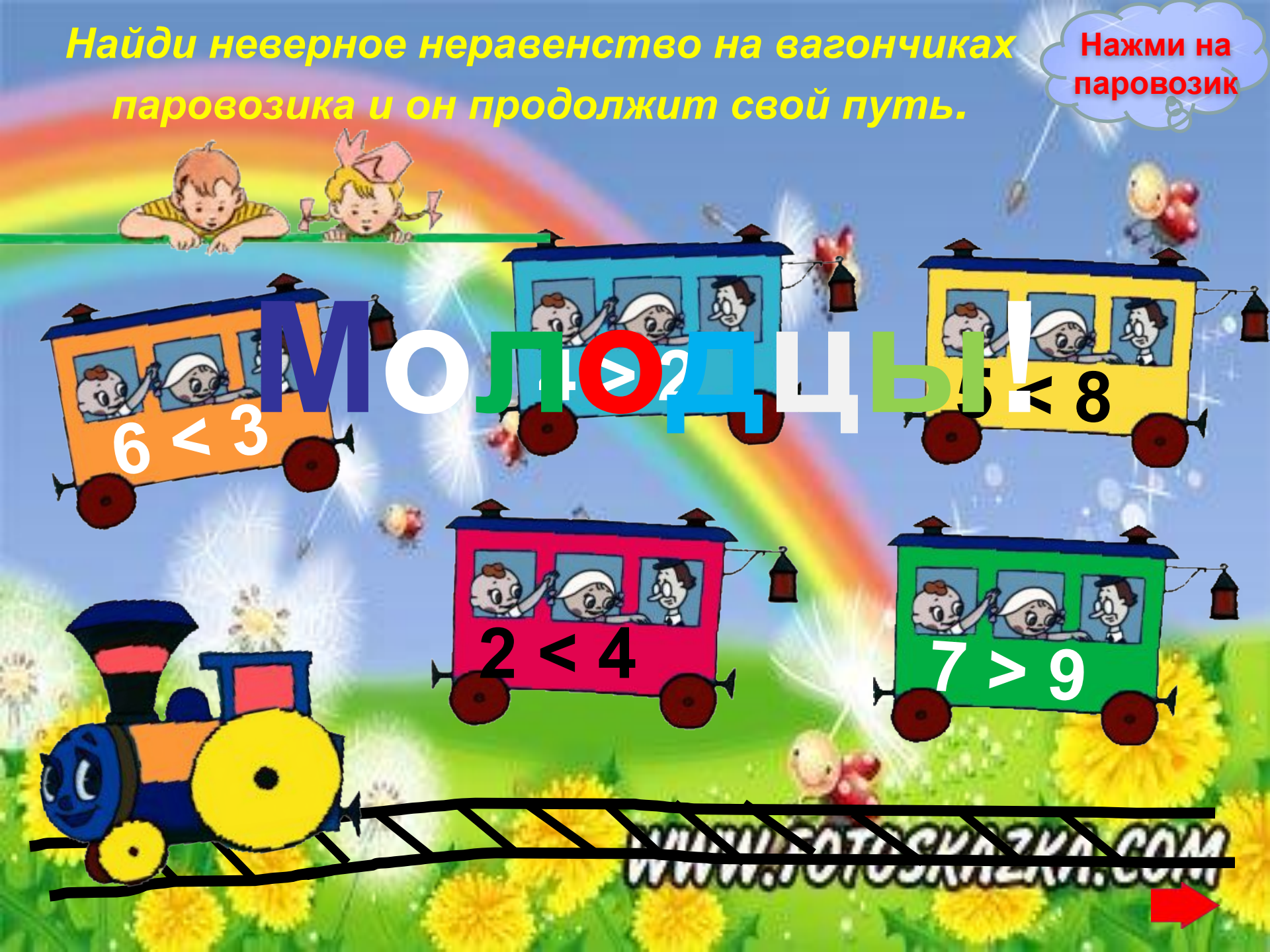

Выбери верный знак и запиши получившиеся неравенства.

Найди неверное неравенство на вагончиках паровозика и он продолжит свой путь.

Нажми на паровозик

Чтобы узнать кто здесь живет

найди числа меньше 6

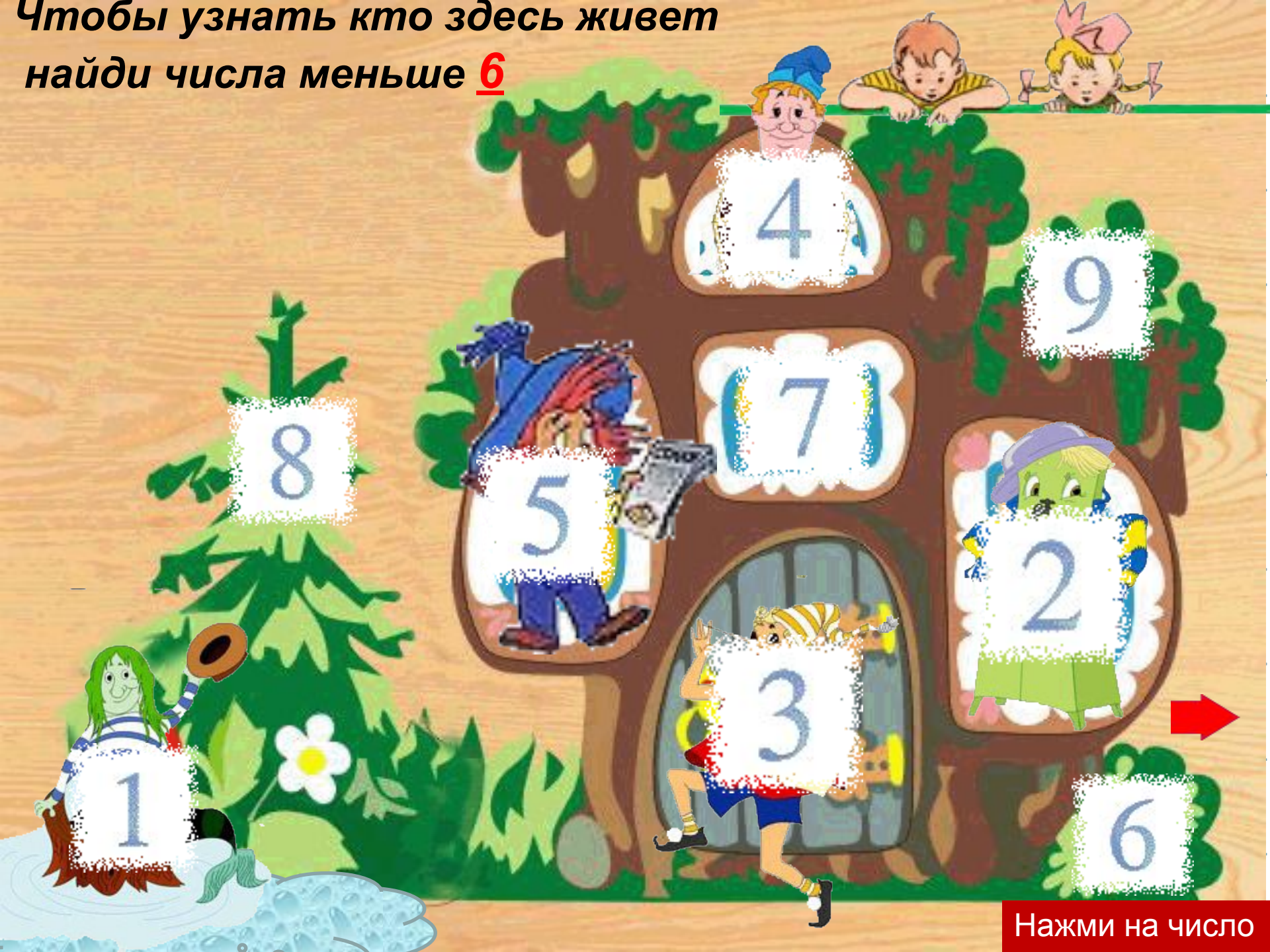

Нажми на число

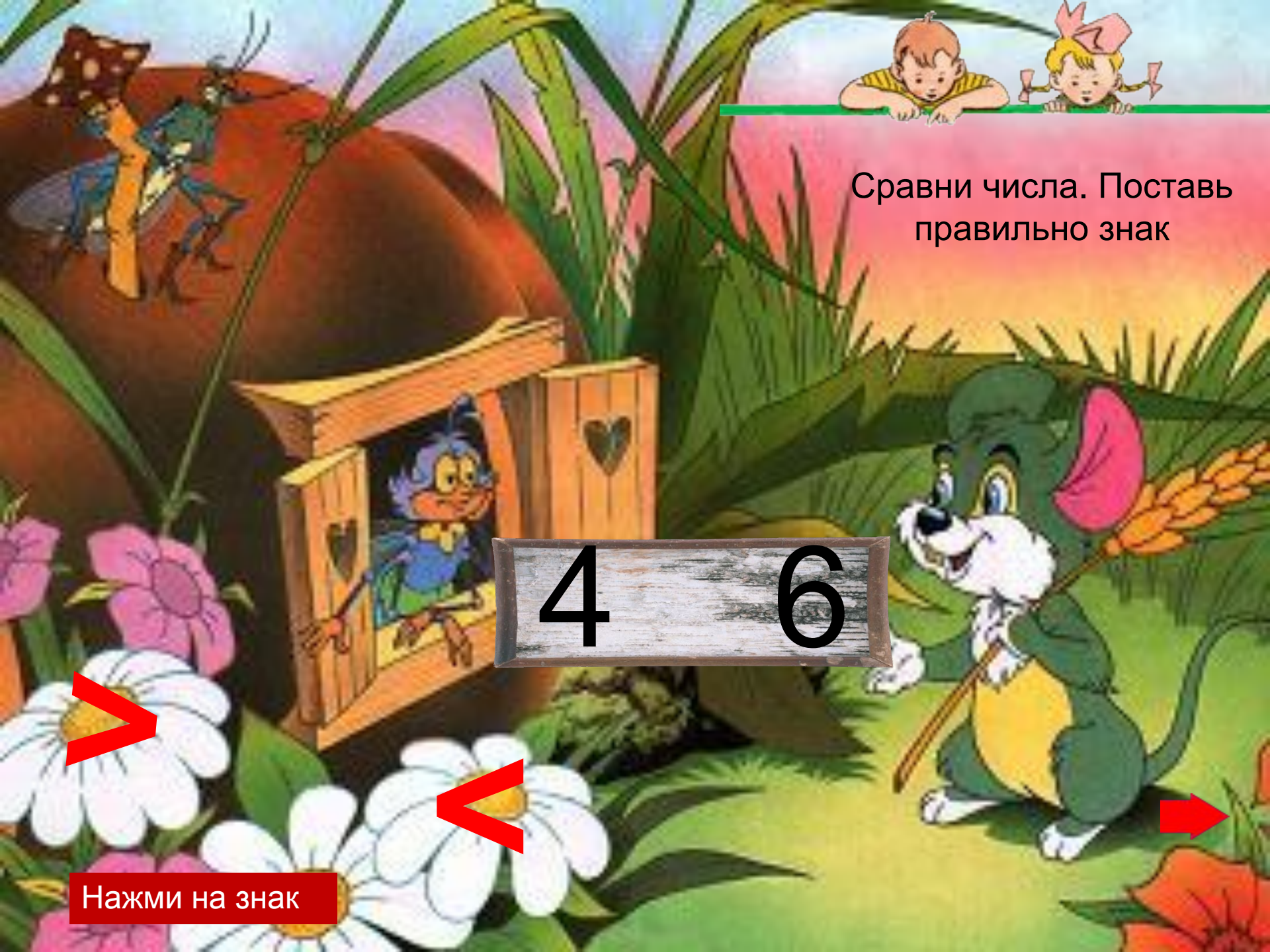

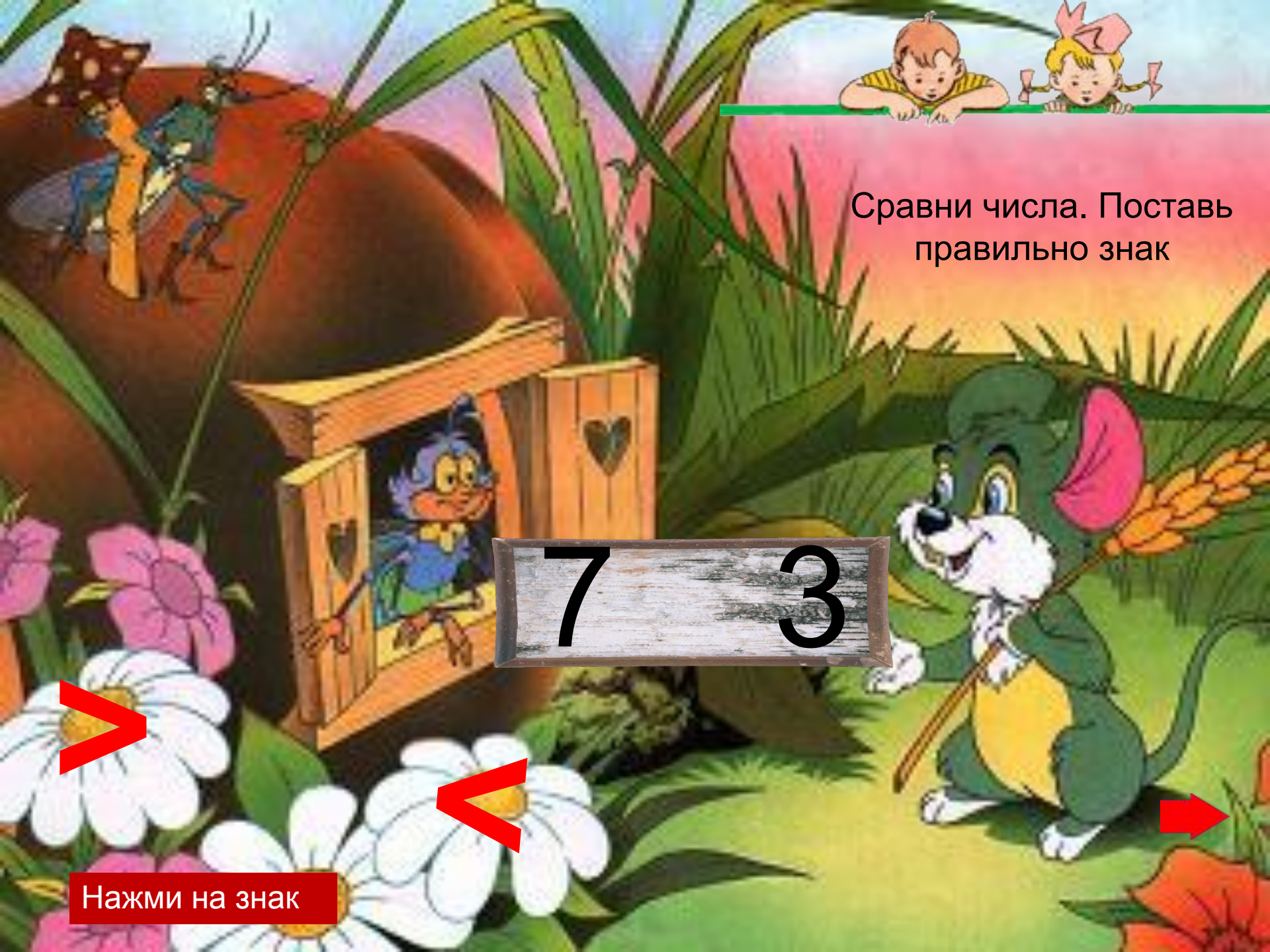

Сравни числа. Поставь правильно знак
4 6
>
<
Нажми на знак

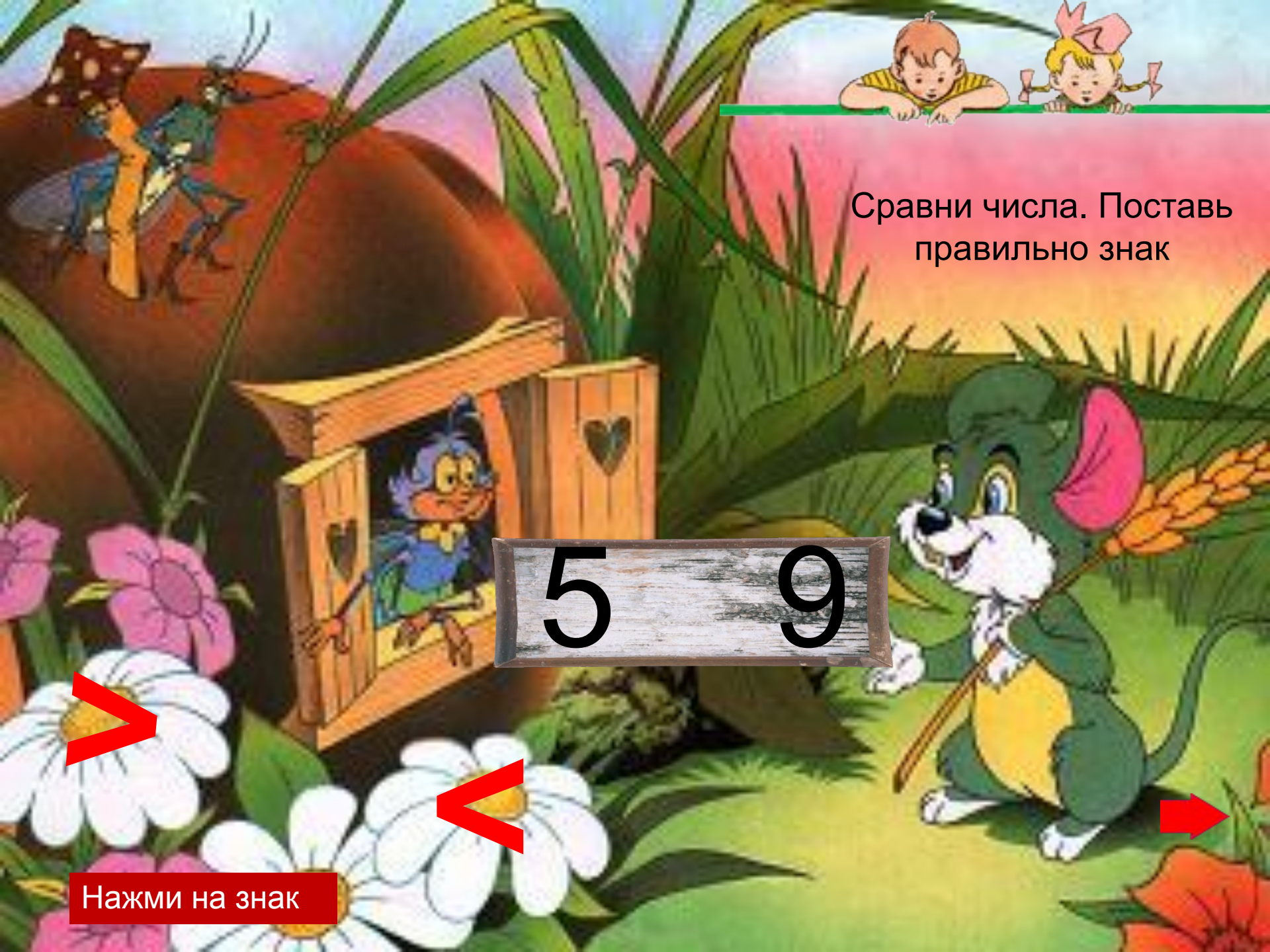

Сравни числа. Поставь правильно знак
7 3
>
<
Нажми на знак

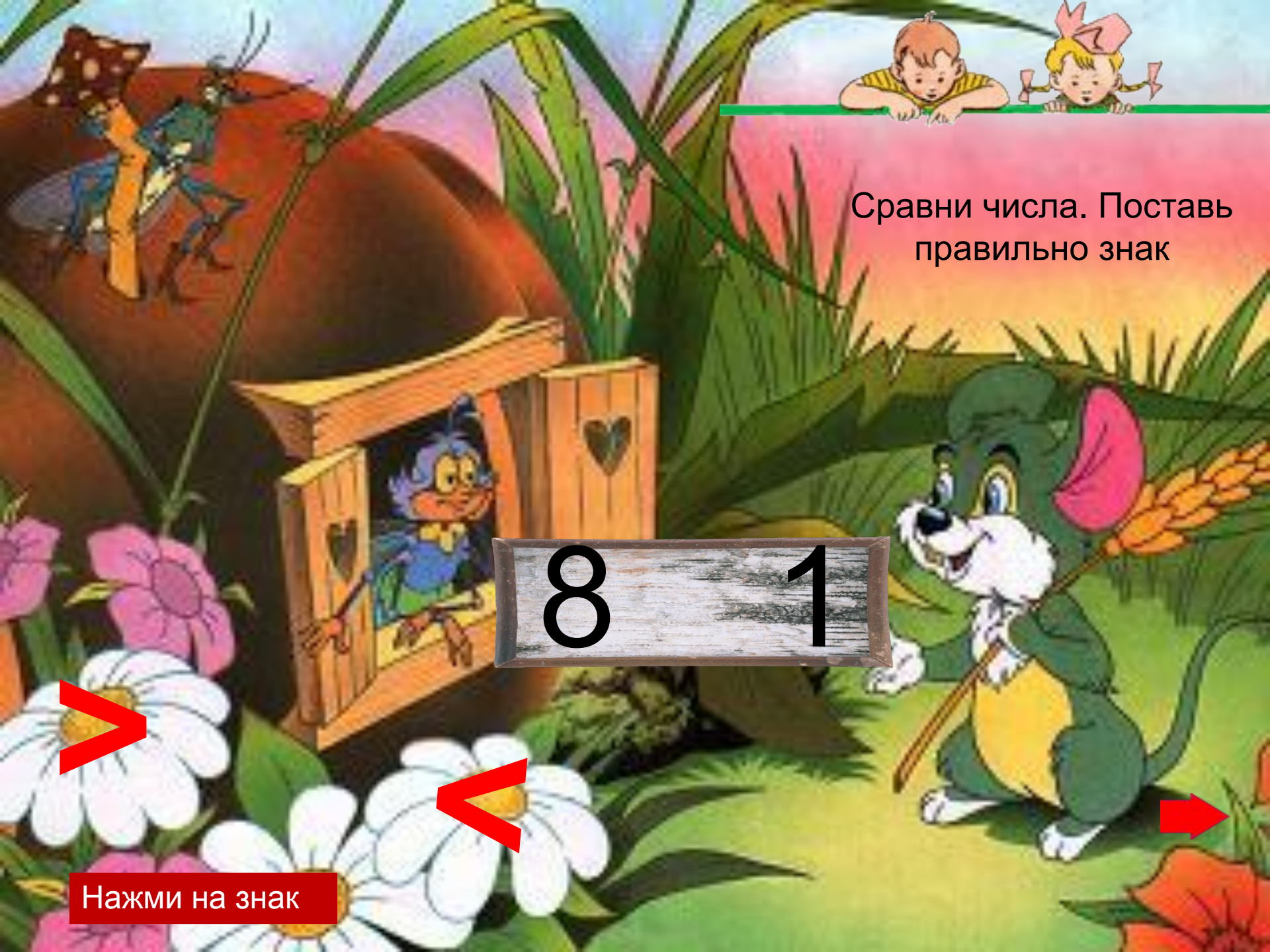

Сравни числа. Поставь правильно знак
5 9
>
<
Нажми на знак

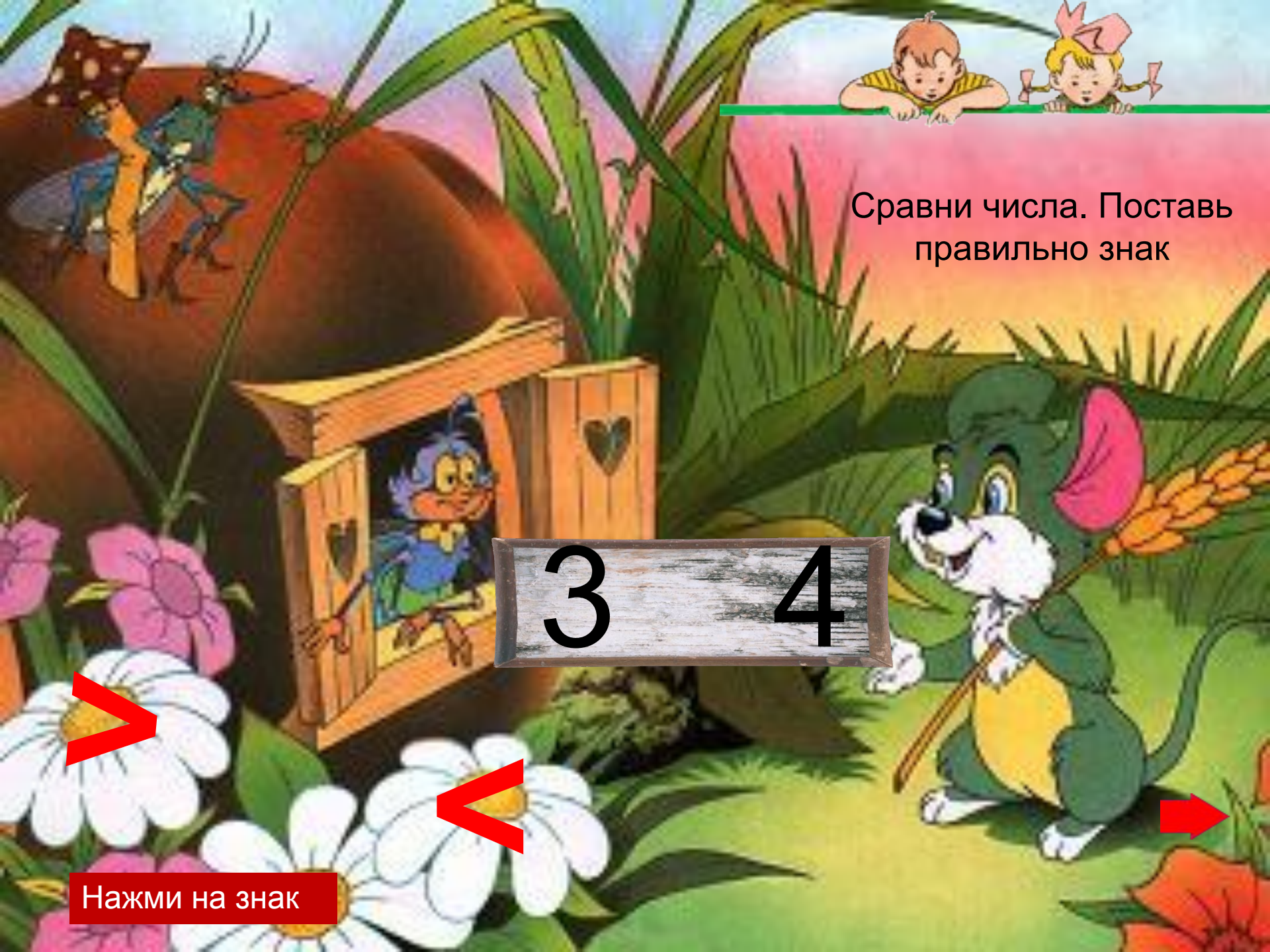

Сравни числа. Поставь правильно знак
8 1
>
<
Нажми на знак

Сравни числа. Поставь правильно знак
3 4
>
<
Нажми на знак