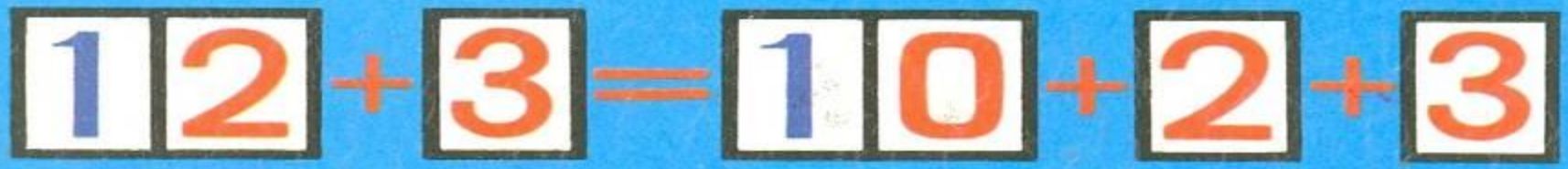

Конкретный смысл действия деления.

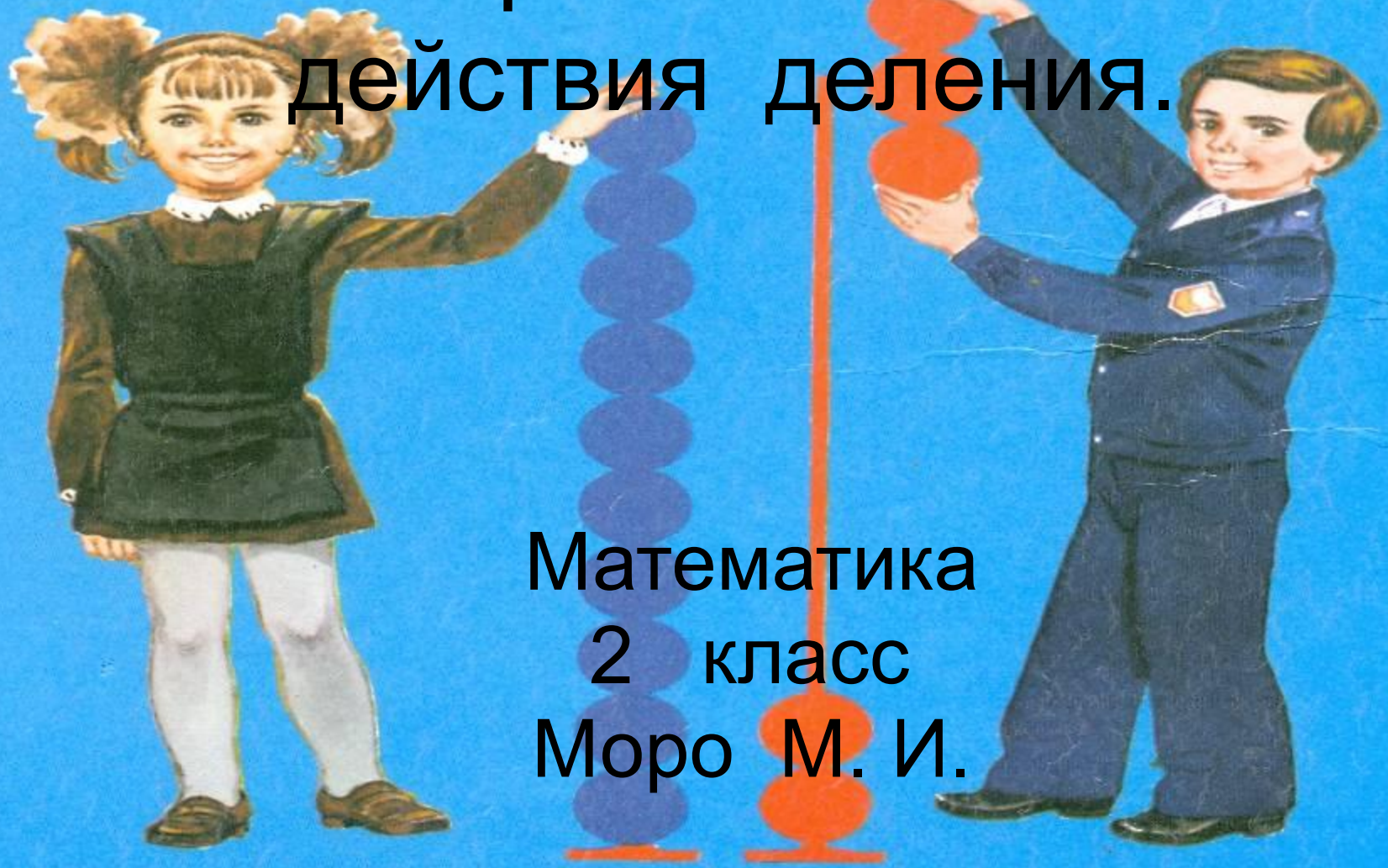

Математика
2 класс
Моро М. И.

Расставьте знаки арифметический действий:

50 * 42 * 3 = 11

69 * 11 * 57 = 23

11 * 0 * 11 = 22

Расшифруйте ребусы:

О 5

7 СОТ

ПИ 100 ЛЕТ

3 БУНА

Поймайте рыбок

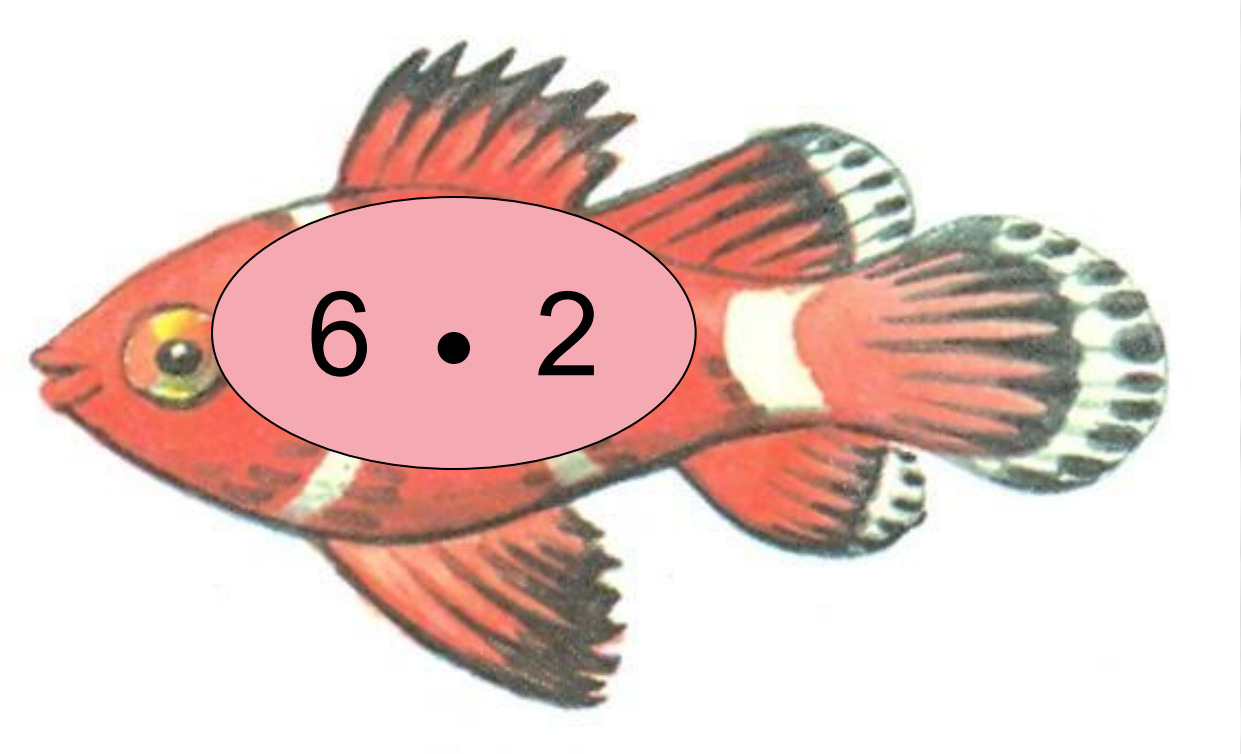

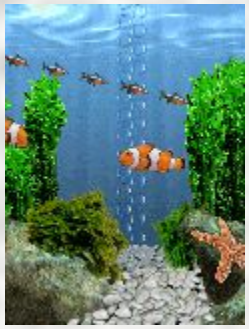

Заполните пустую клетку

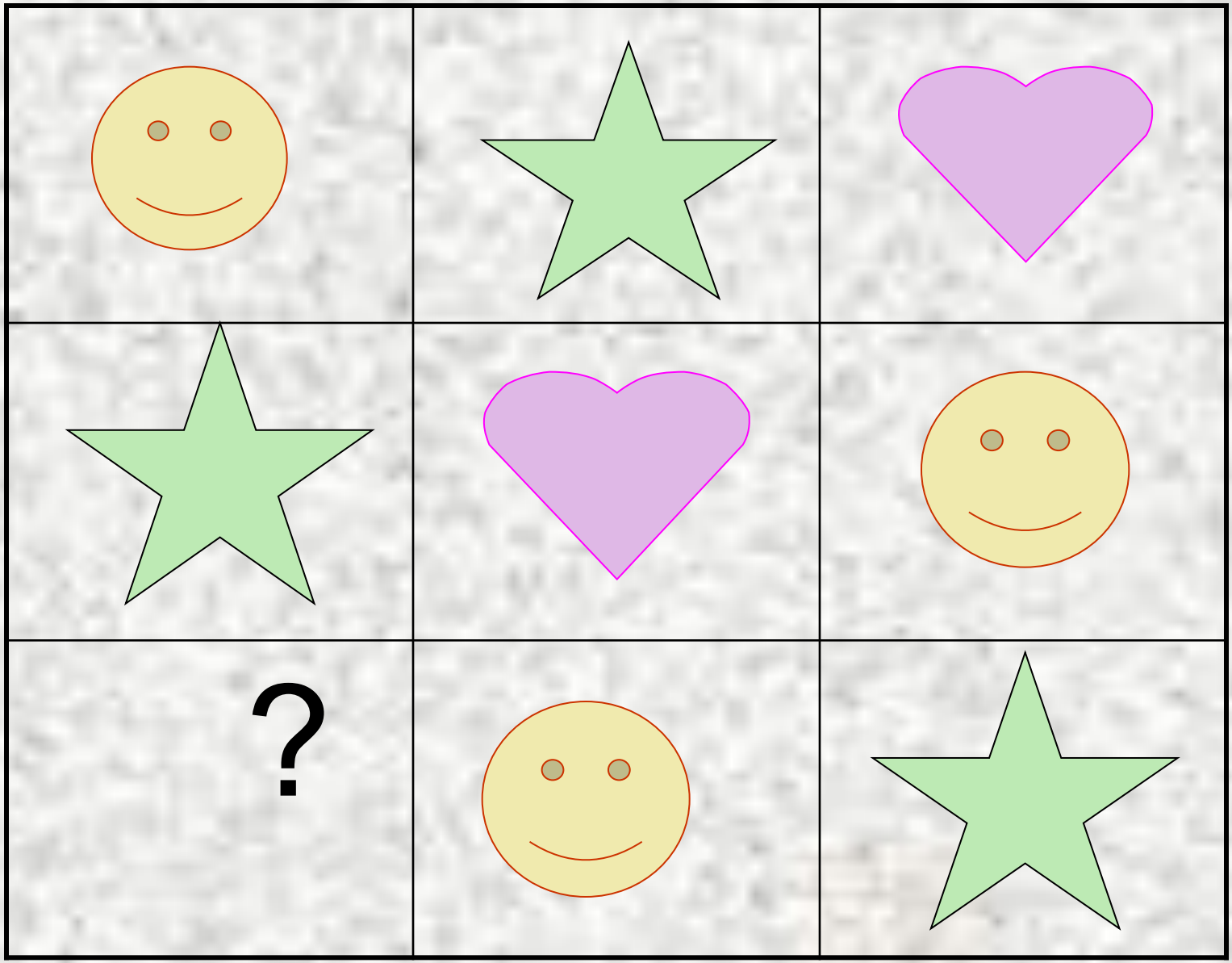

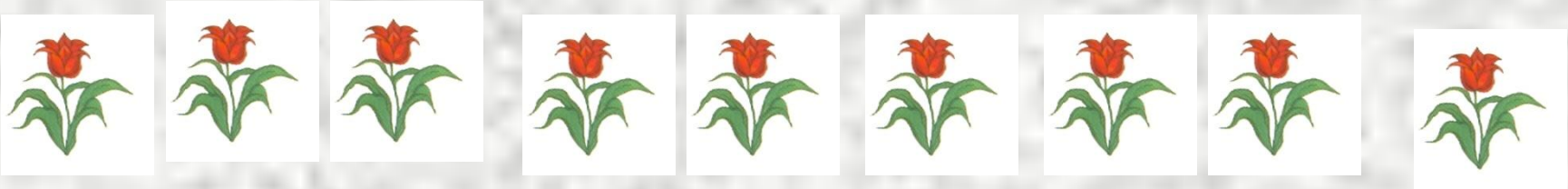

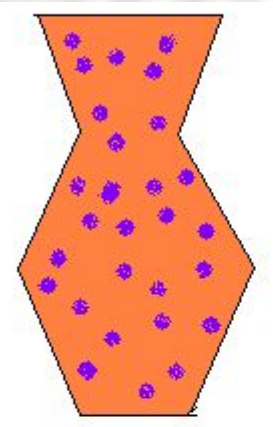

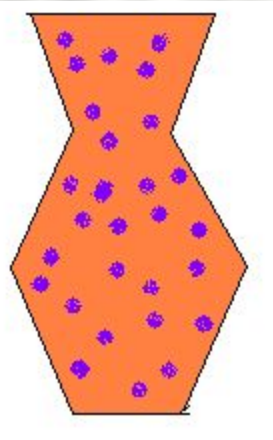

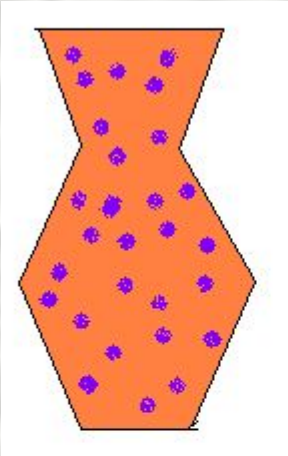

9 :

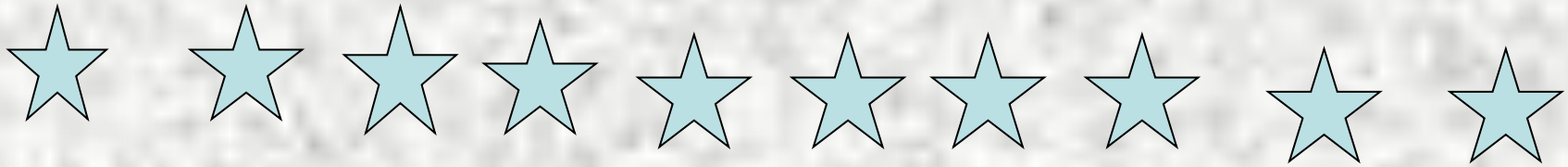

3 = 3 (т.)

10 :

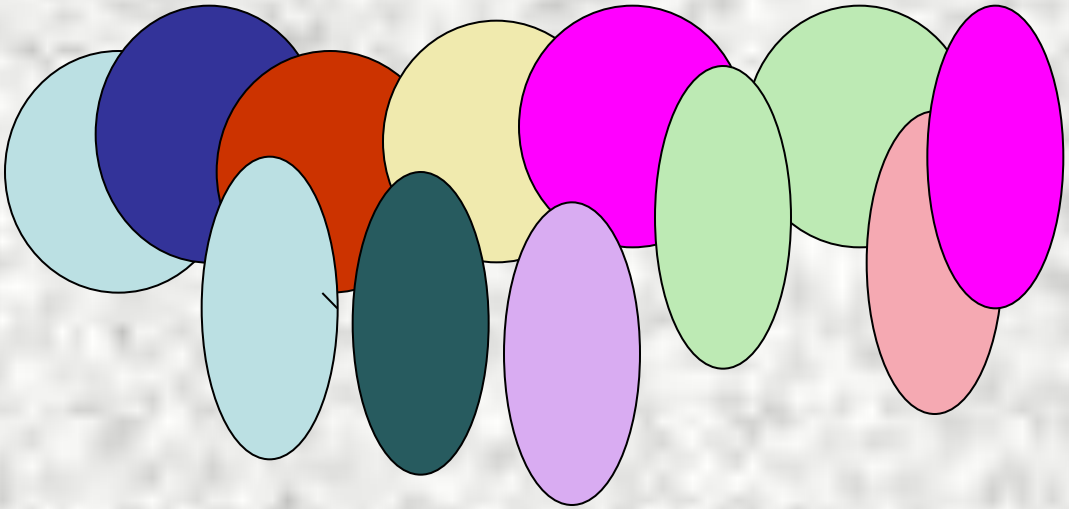

5 = 2 (з.)

12 : 4 = 3 (ш.)

Составить задачу и решить

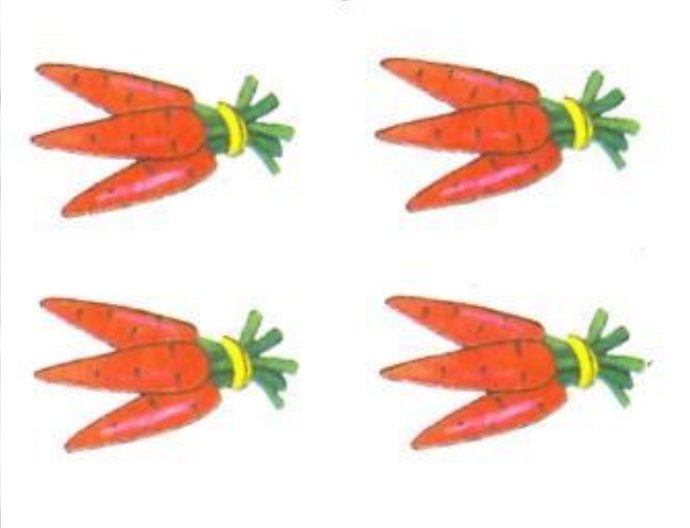

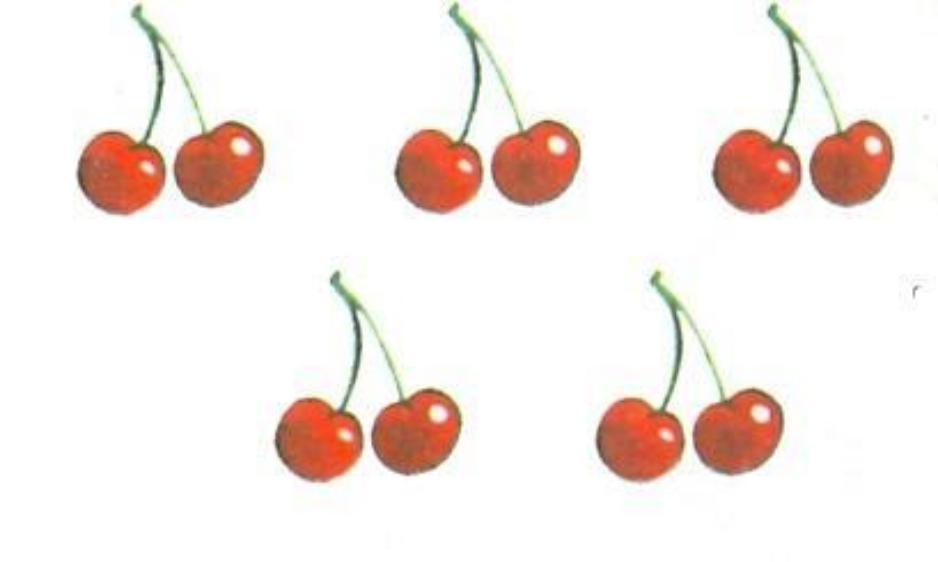

Решите задачу

П. – 25 мин.

В. - ? на 5 мин. б.

?

Из каких фигур состоит?

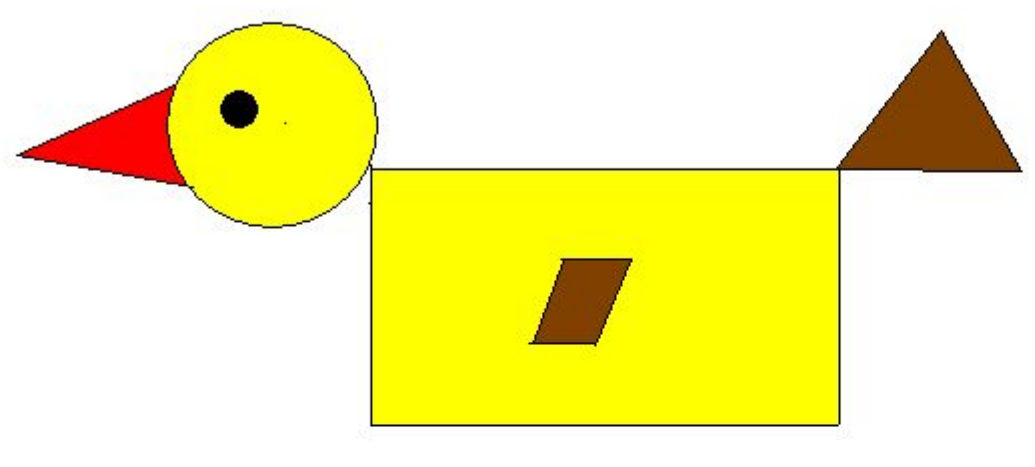

Что изменилось?

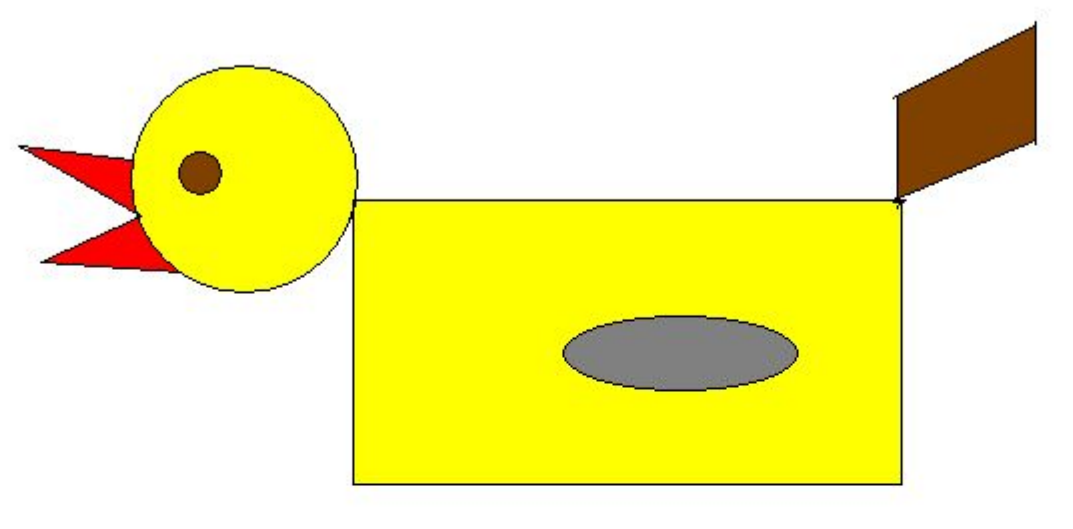

Презентацию составила

учитель начальных классов

Никольской СОШ

Новоусманского района

Воронежской области

Богатырева Галина Васильевна