Медианы, биссектрисы и высоты треугольника

Урок 15.

Цели урока:

1. Ввести понятие перпендикуляра к прямой, медианы, биссектрисы и высоты треугольника.
2. Доказать теорему о перпендикуляре
3. Научить строить медианы, биссектрисы и высоты треугольника.

Ход урока.

1. огр. момент
2. Проверка домашнего задания. Повторение.
3. Анализ самостоятельной работы.
4. Изучение нового материала.

Практическое задание

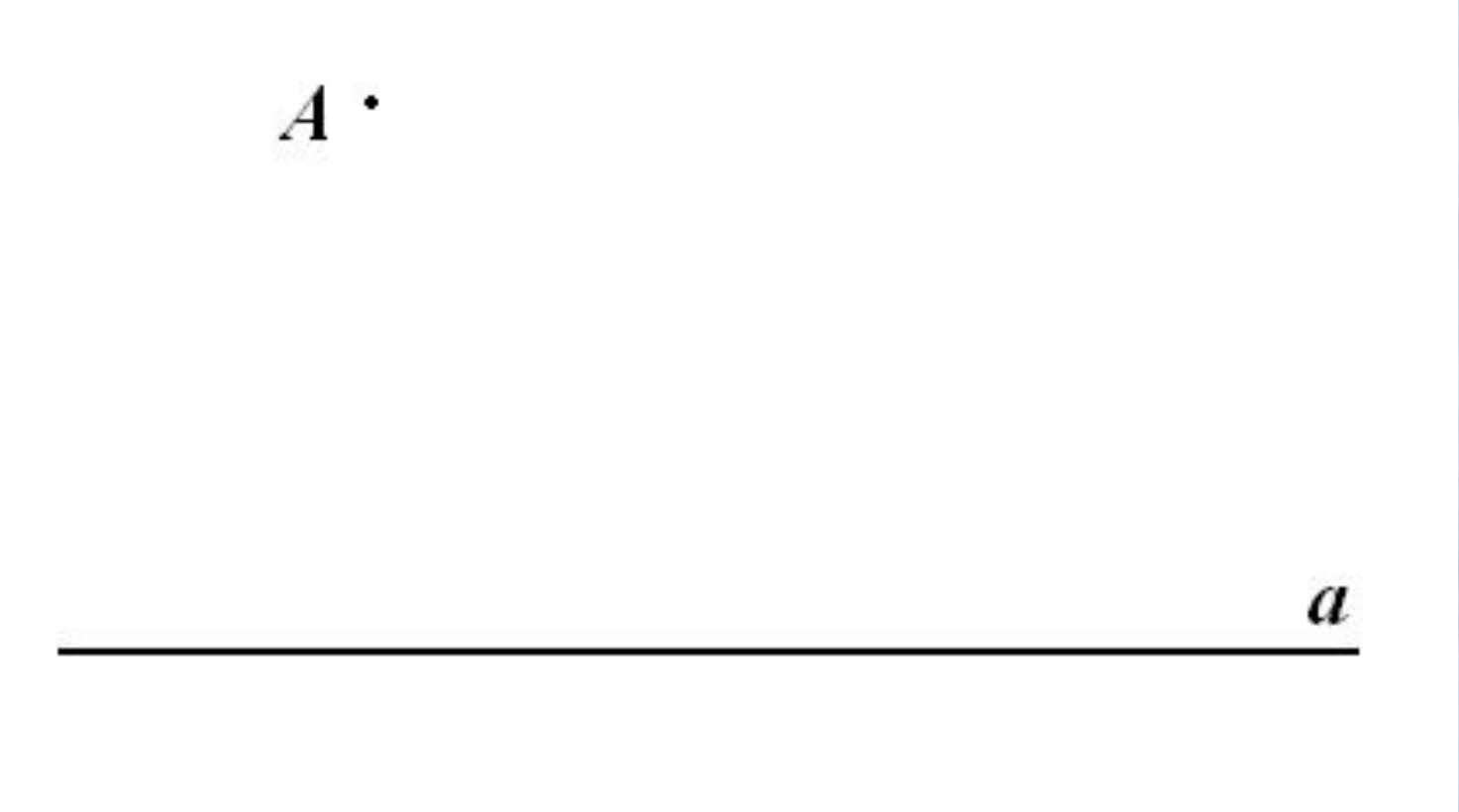

- Начертите прямую ***a*** и отметьте точку ***A***, не лежащую на прямой

Практическое задание

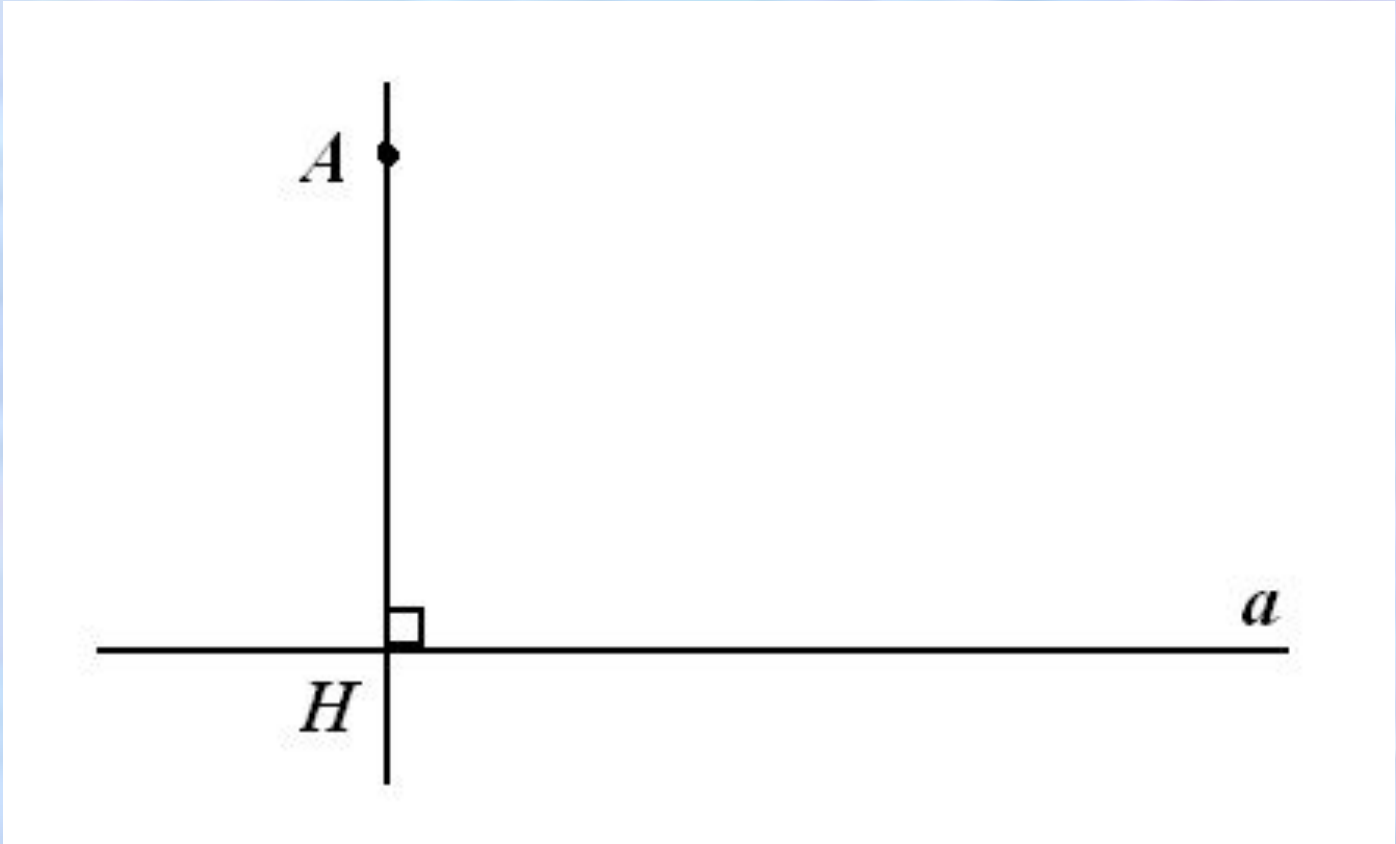

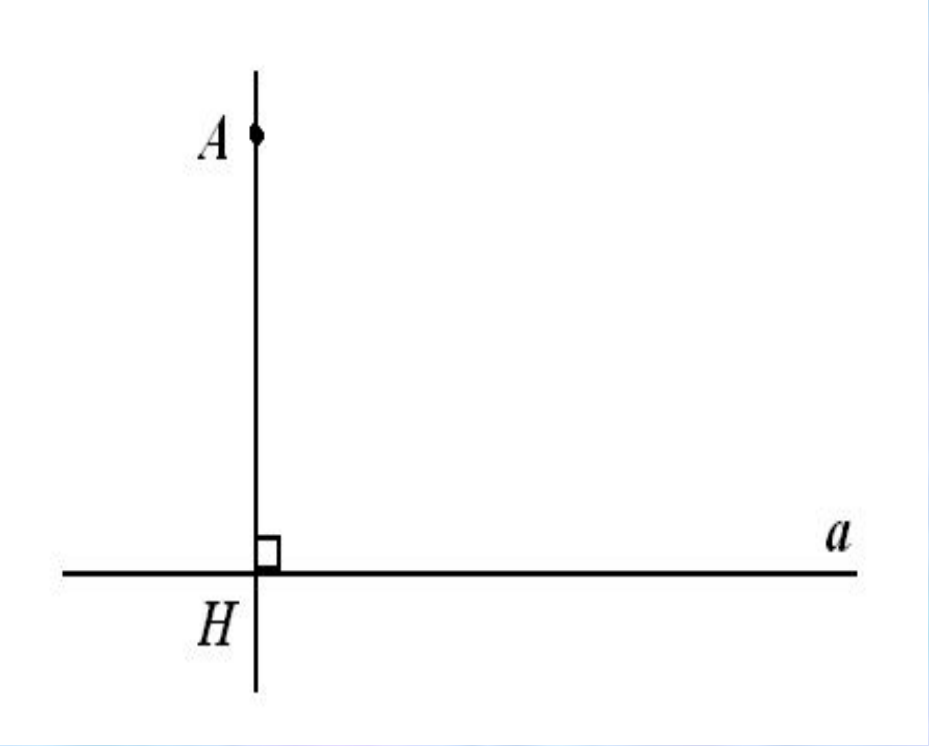

- Через точку ***A*** проведите прямую, перпендикулярную прямой ***a***. Точку пересечения обозначьте ***H***.

*Отрезок **АН** –* ***перпендикуляр,*** *проведённый из точки А к прямой а, если:*

1. ***АН ⊥ а***
2. ***А П а, НО а***

Теорема о перпендикуляре:

Из точки, не лежащей . на прямой, можно провести перпендикуляр к этой прямой и притом только один

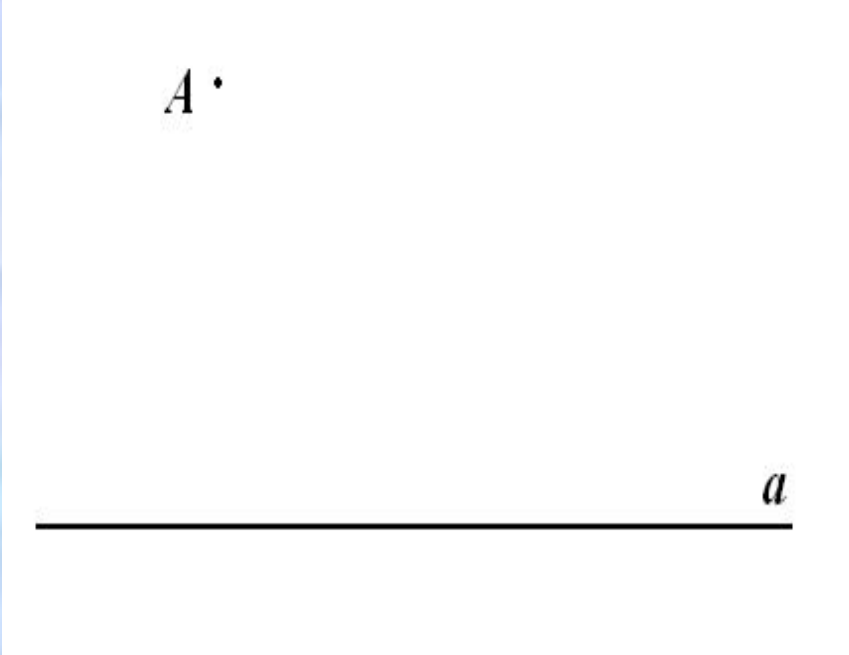

Дано: *a – прямая*, *A* О *a*

Доказать:

1) *из точки A к прямой a* ***можно провести*** *перпендикуляр;*
2) *из точки A к прямой a можно провести* ***единственный*** *перпендикуляр;*

Практическое задание

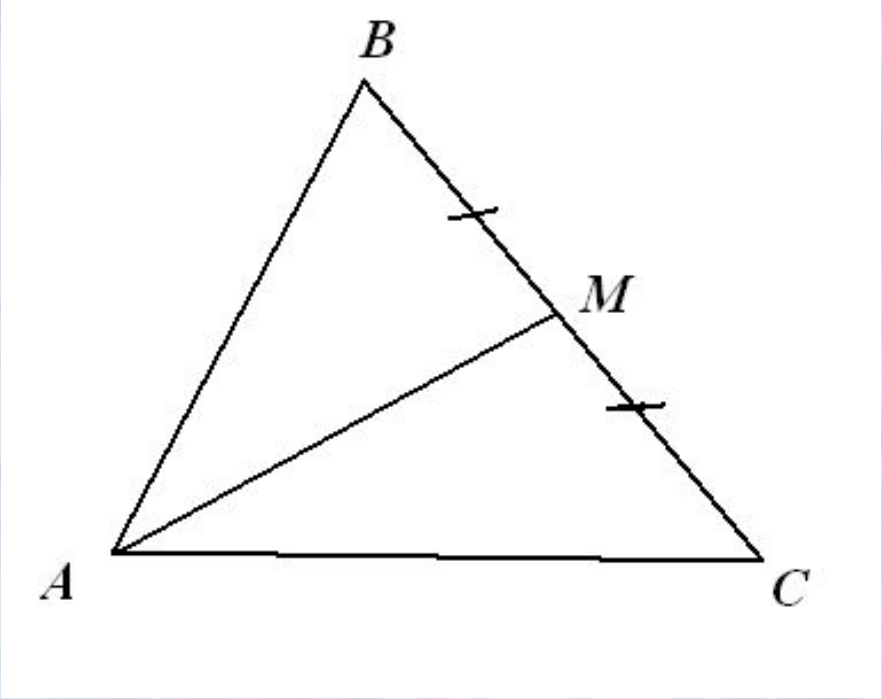

Постройте треугольник АВС, соедините вершину А с серединой противолежащей стороны М

Определение.

Отрезок соединяющий вершину треугольника с серединой противолежащей стороны, называется **медианой треугольника**

AM – медиана △ABC,

если BM = CM,

где M О BC.

Практическое задание

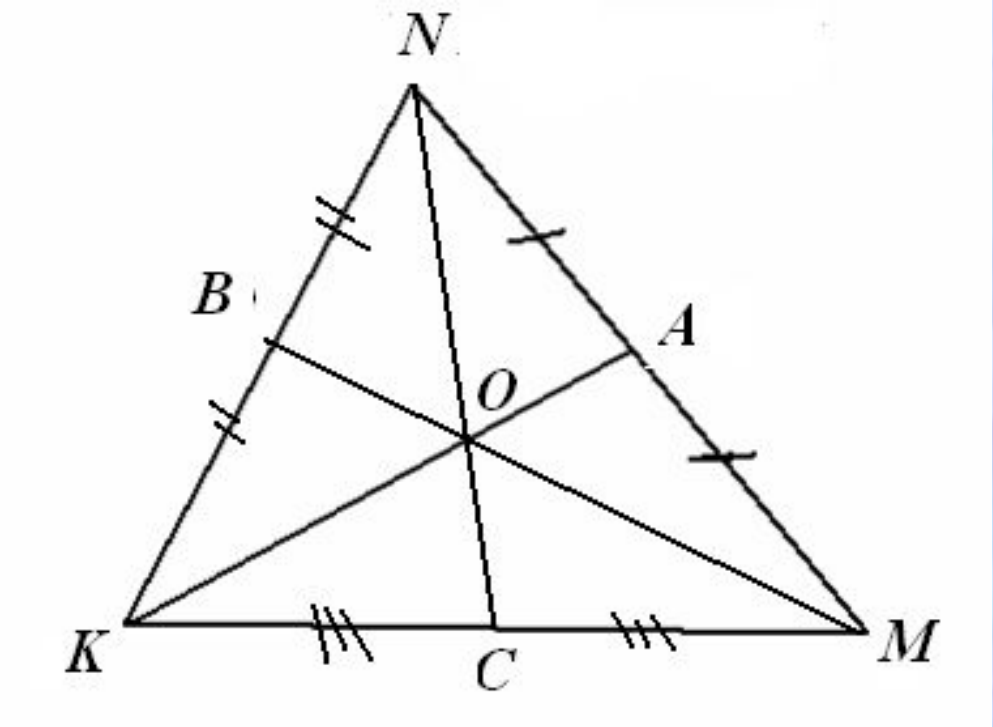

Начертите $\triangle MNK$ и постройте его медианы *MB, KA, NC*

MB, KA, NC – медианы $\triangle$ MNK.

MB ∩ KA ∩ NC = O

Практическое задание

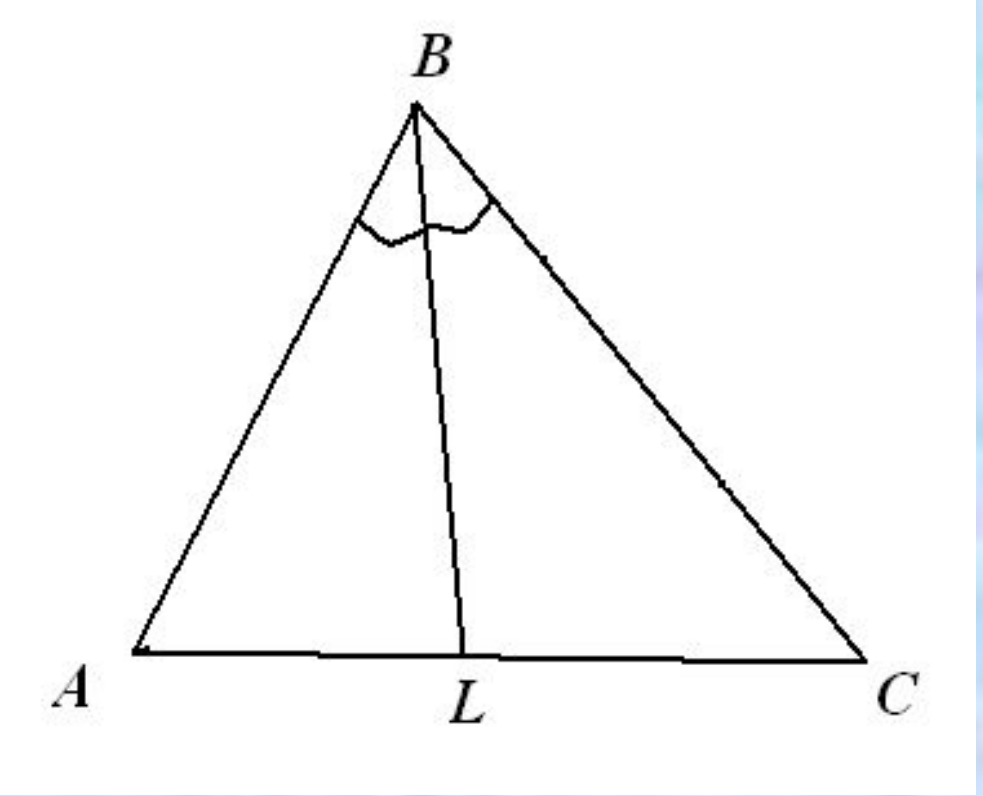

Постройте треугольник ***ABC***,
Проведите биссектрису угла ***B***,
точку пересечения биссектрисы с
противолежащей стороны
обозначьте ***L.***

<u>Определение</u>:

Отрезок биссектрисы угла треугольника, соединяющий вершину треугольника с точкой противоположной стороны, называется биссектрисой треугольника

BL – биссектриса △ ABC, P ABL = LBC, где L O AC.

Практическое задание

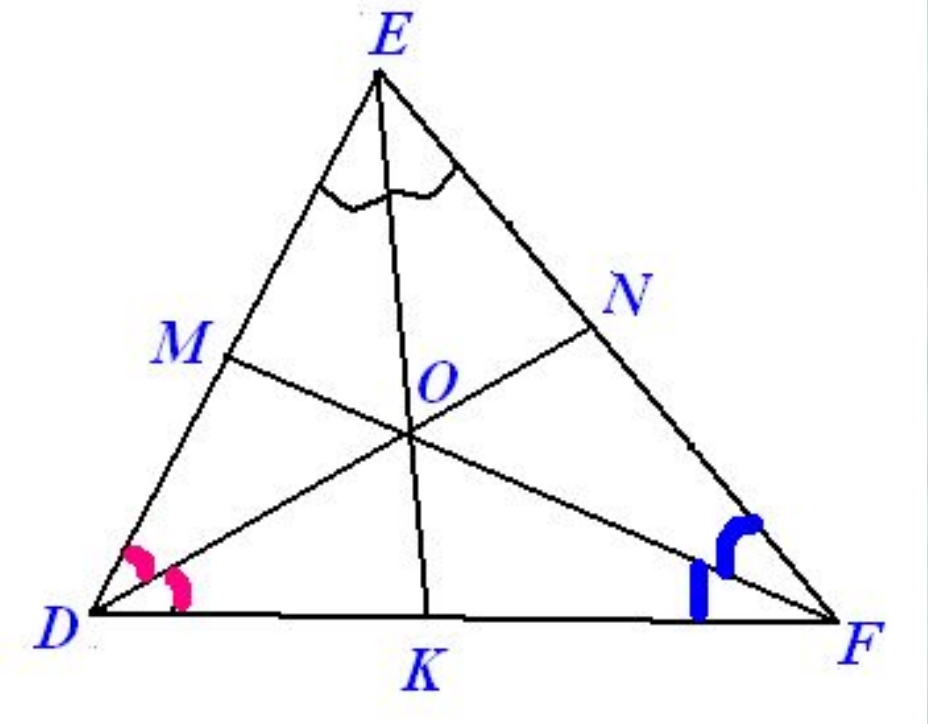

Начертите △ DEF и постройте его биссектрисы DN, *EK*, *FM*

DN, EK, FM – биссектрисы △DEF.

DN ∩ EK ∩ FM = O

Практическое задание

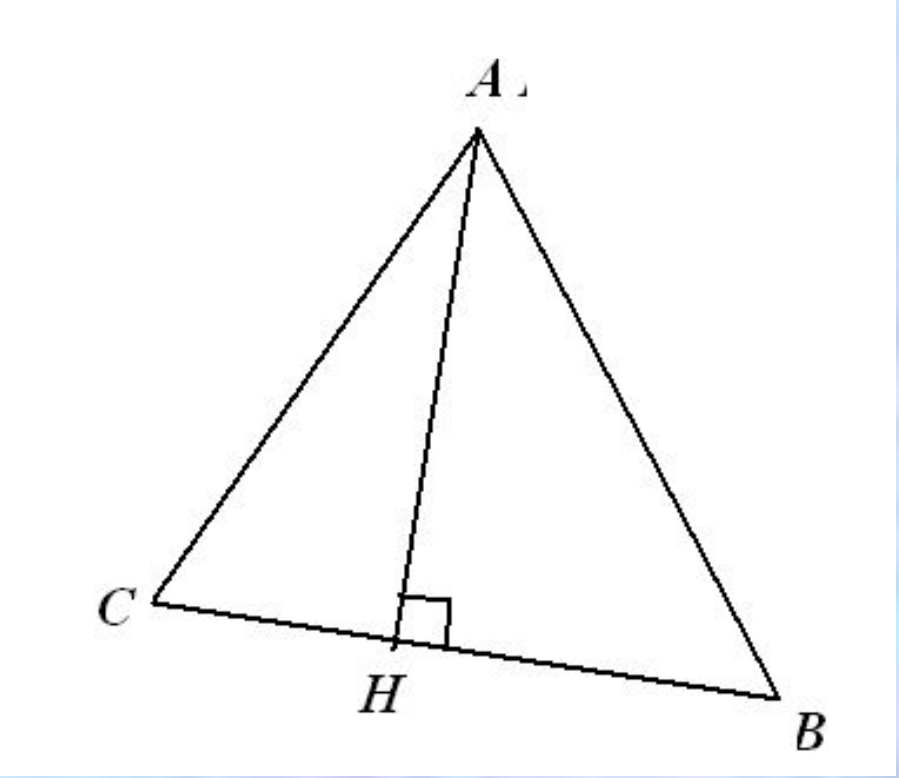

Постройте треугольник ***ABC***,

Проведите перпендикуляр АН из точки А к стороне ВС.

АН – высота △ АВС,
если АН ⊥ ВС,
Н О ВС

Определение:

Перпендикуляр, проведённый из вершины треугольника к прямой, содержащей противоположную сторону, называется высотой треугольника

Практическое задание

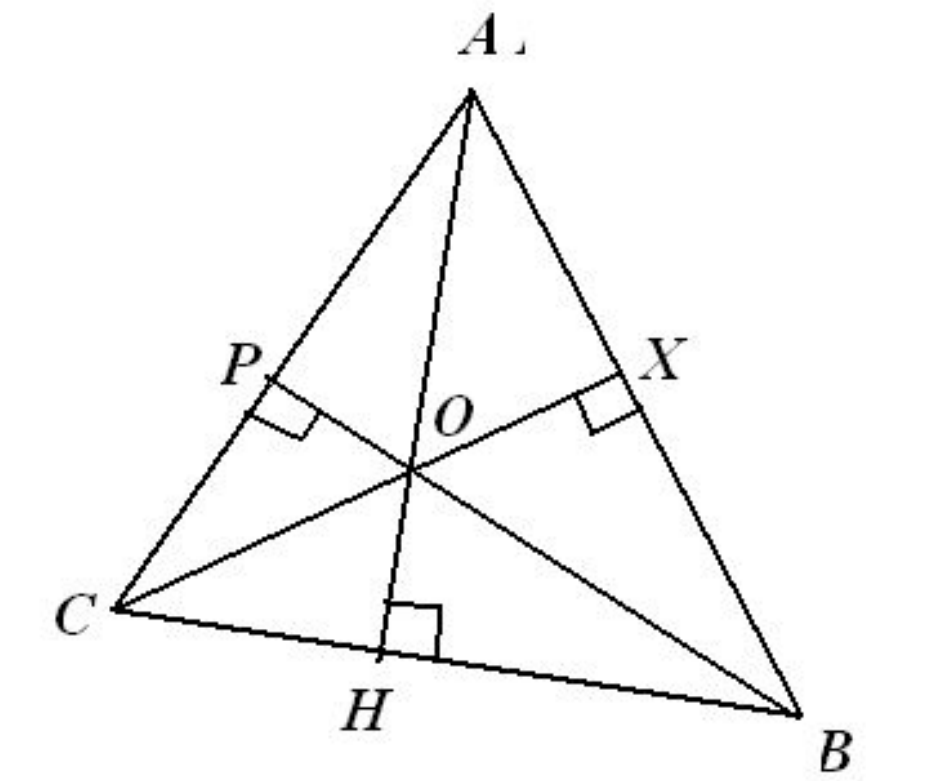

Начертите △ ABC и постройте его высоты AH, BP, CX

AH, BP, Cx – биссектрисы △DEF.

AH ∩ BP ∩ CX = O

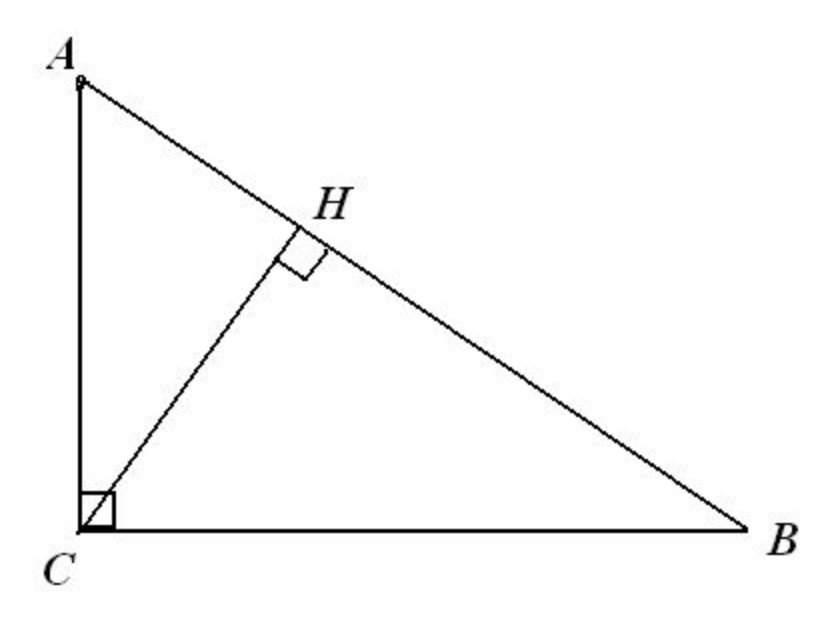

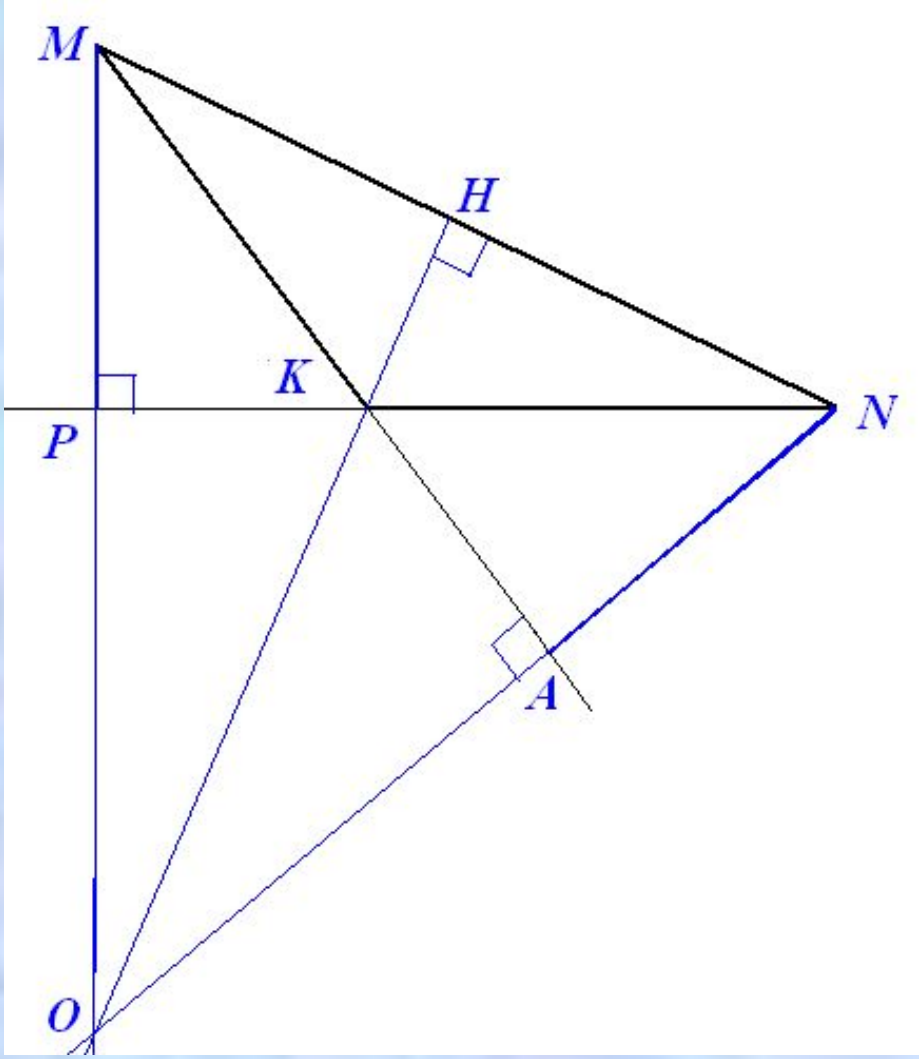

Постройте высоты прямоугольного и тупоугольного треугольников.

Решение задач

Устно решите

№ 60 (а)

№ 63

из рабочей тетради

Письменно решите

№ 105 (б)

№ 105 (б)

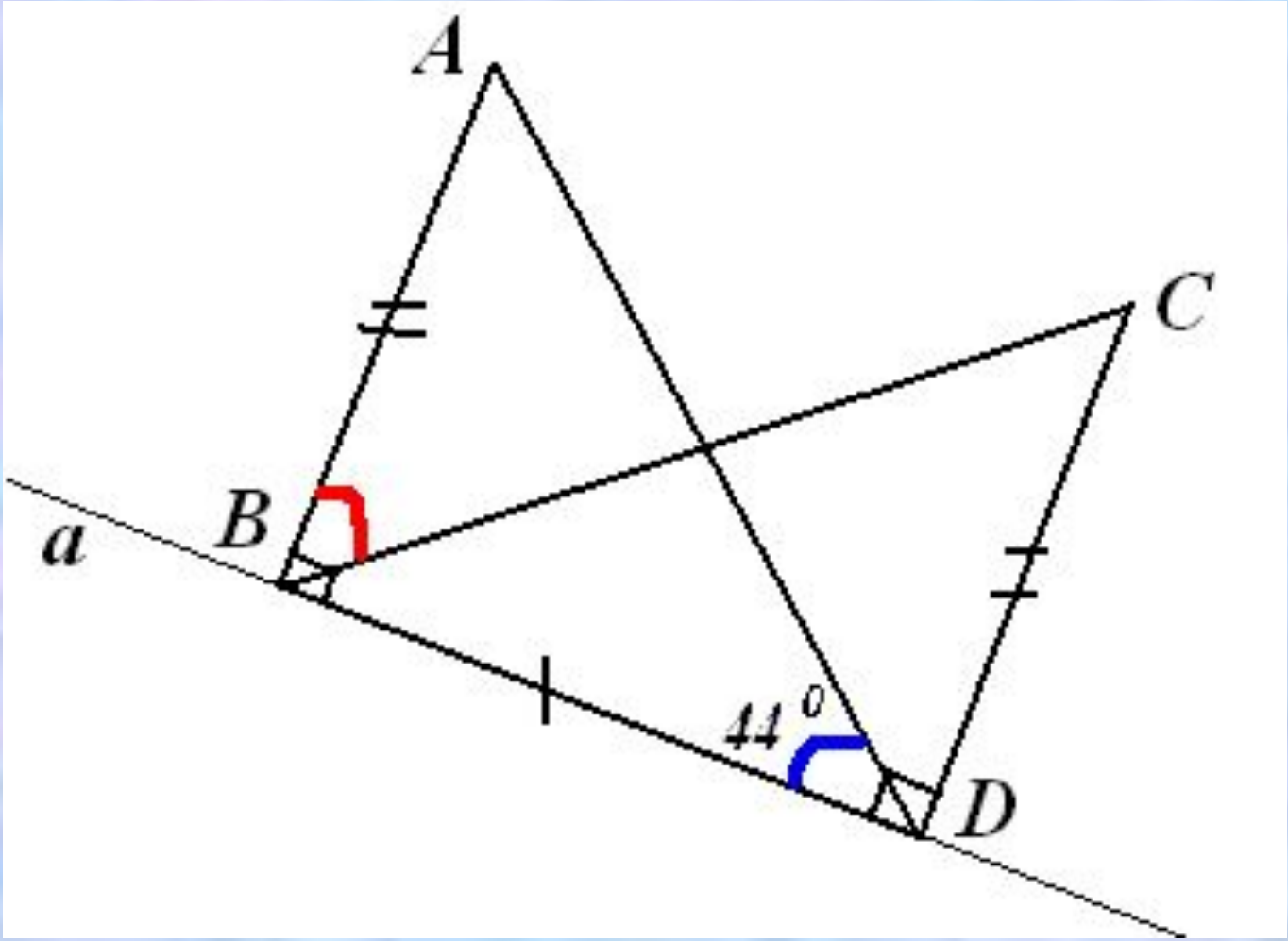

№ 106 (б)

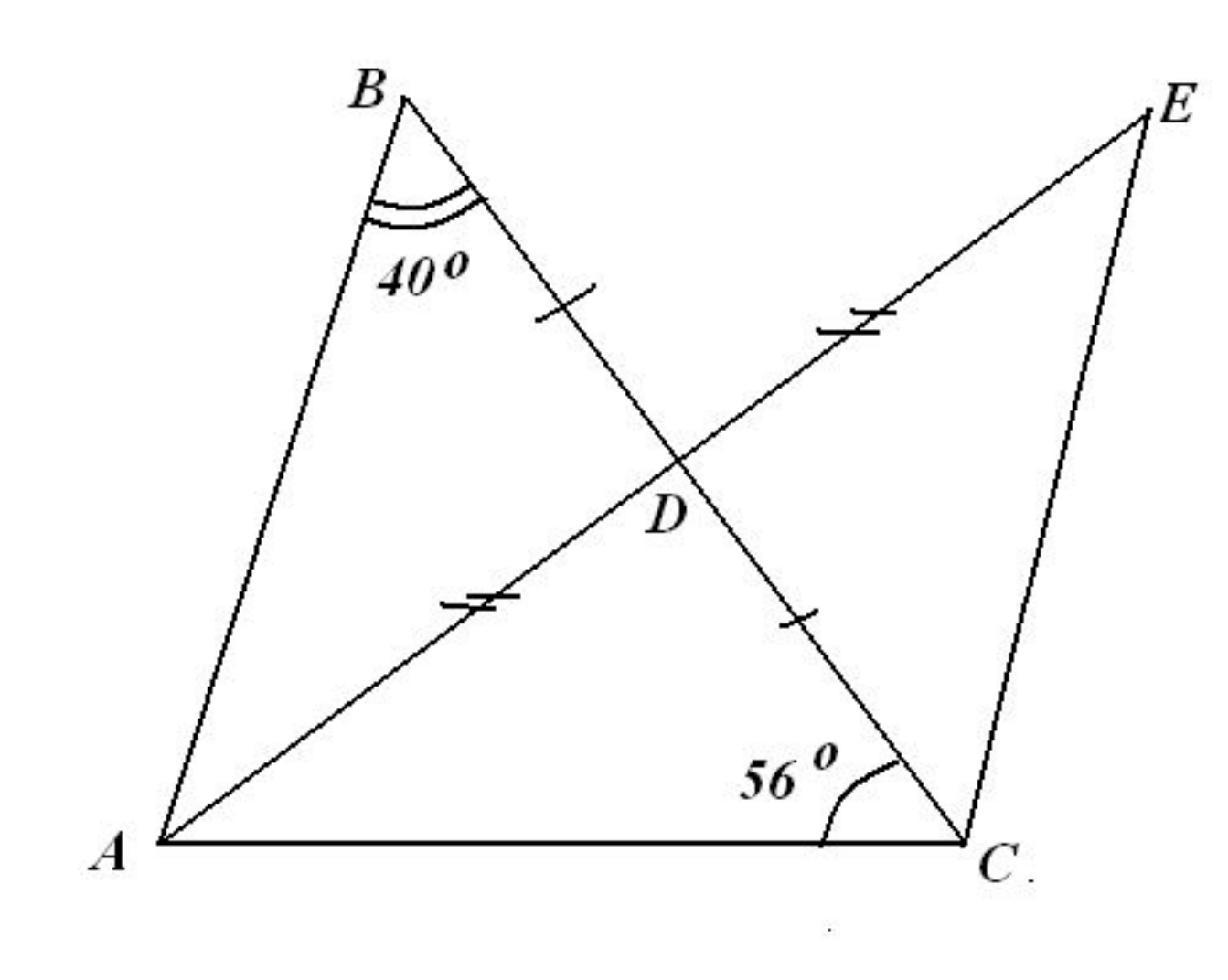

Домашнее задание

П. 16, 17

1 уровень - № 61, 62 из рабчей тетради, № 105(а) из учебника

2 уровень - № 64, 65 из рабочей тетради, № 106(а), 100 из учебника