КВН по математике
9 класс

ЦИРК

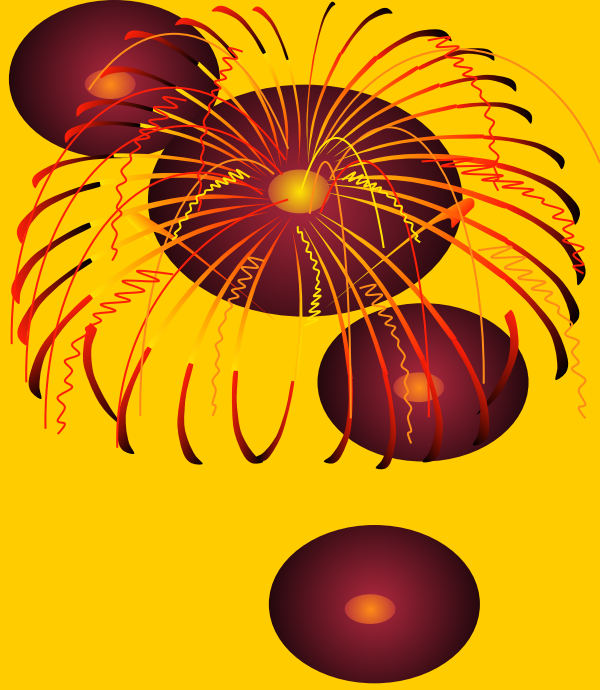

ПРИВЕТСТВИЕ КОМАНД

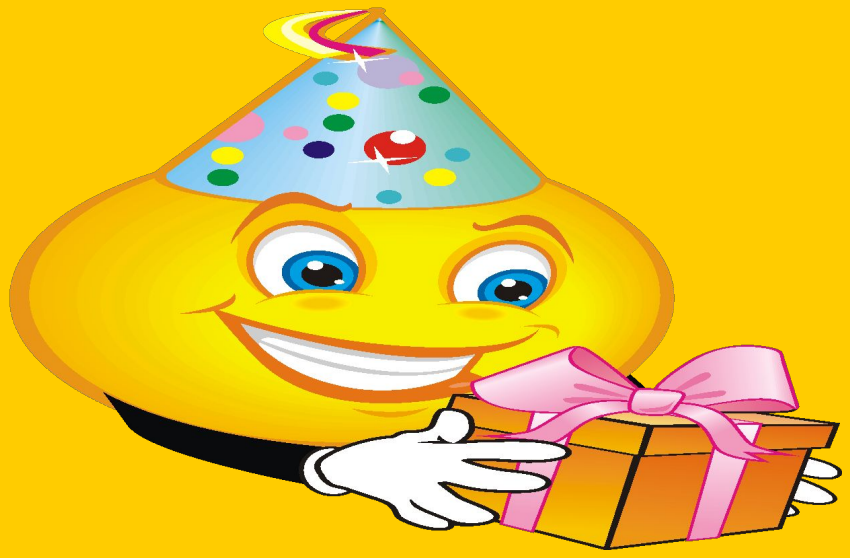

КОНКУРС ИЛЛЮЗИОНИСТОВ

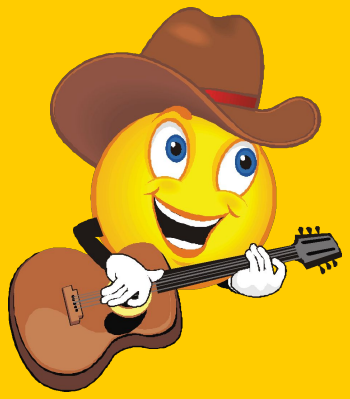

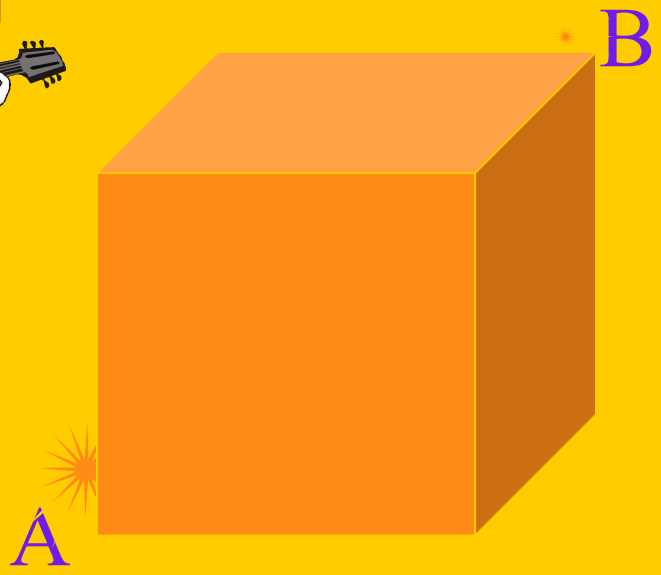

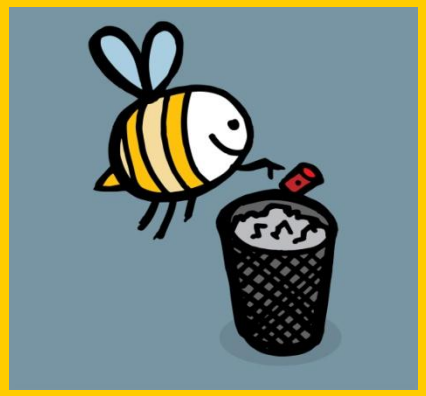

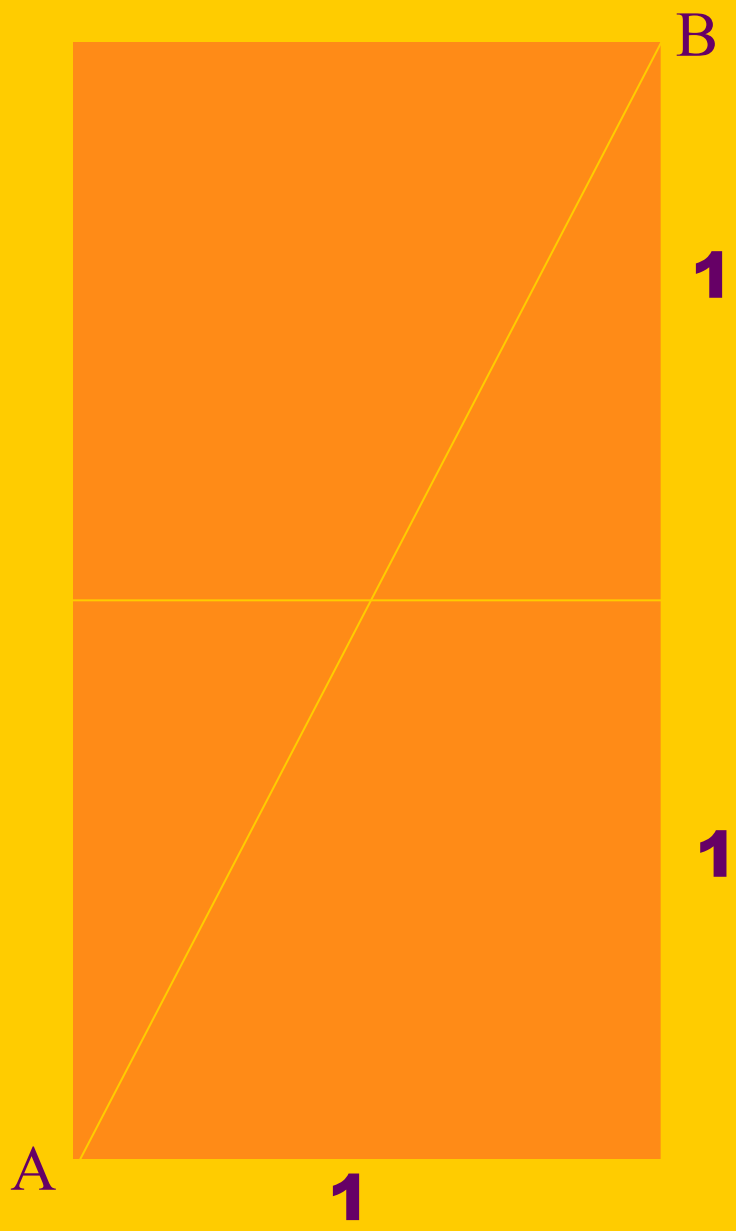

- Дрессированная муха сидит на кубе в точке А, а должна попасть в точку В.Найти кратчайший путь мухи, если ребро куба равно **1.**

B
1
1
A
1

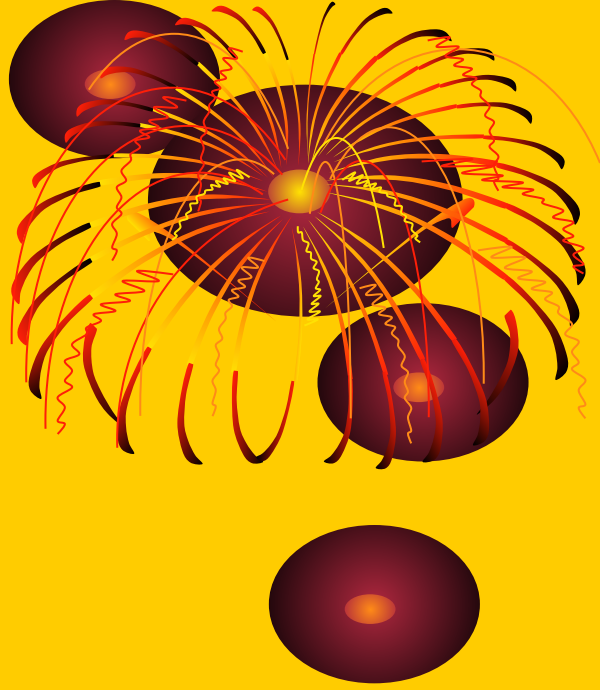

Среди цирковых акробатов каждый седьмой-клоун, а среди клоунов каждый девятый- цирковой акробат. Кого больше в цирке клоунов или акробатов?

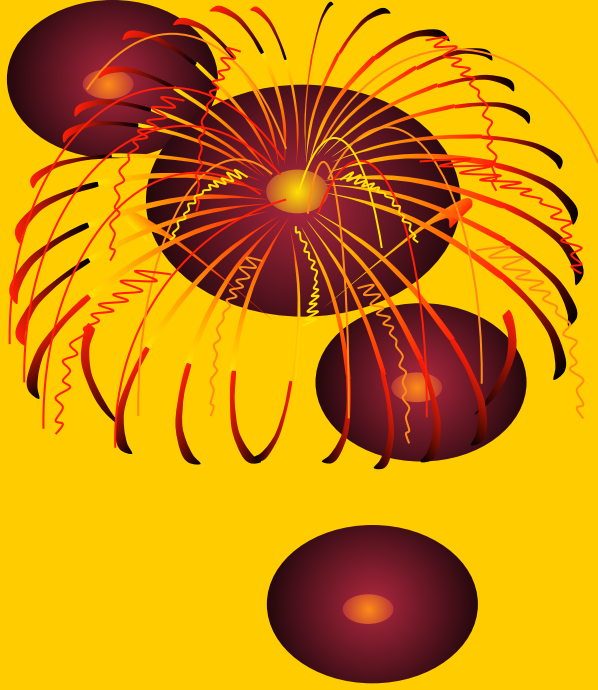

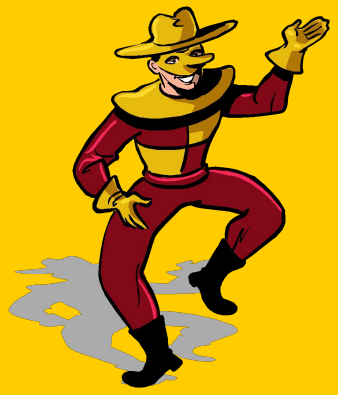

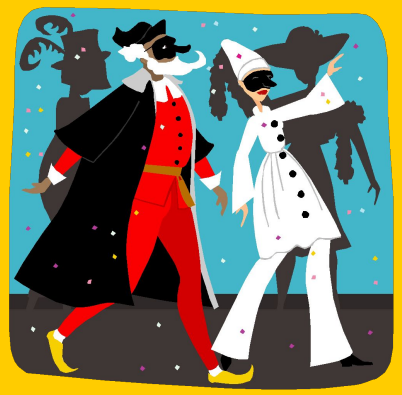

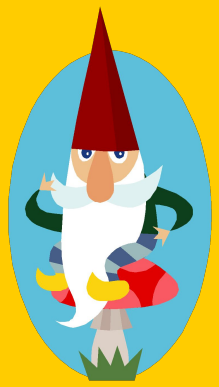

АКРОБАТЫ

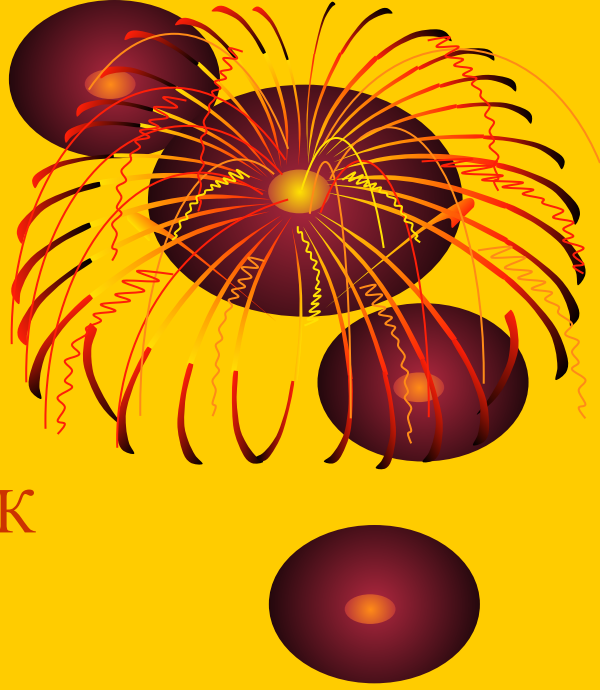

1 2 3 4 5 6 К 8 9 10 1 1 12 13 К 15 16 17 18 19 20 К

КЛОУНЫ

1 2 3 4 5 6 7 8 А 10 11 12 13 14 15 16 17 А 19 20 21 22 23 24 25 26А

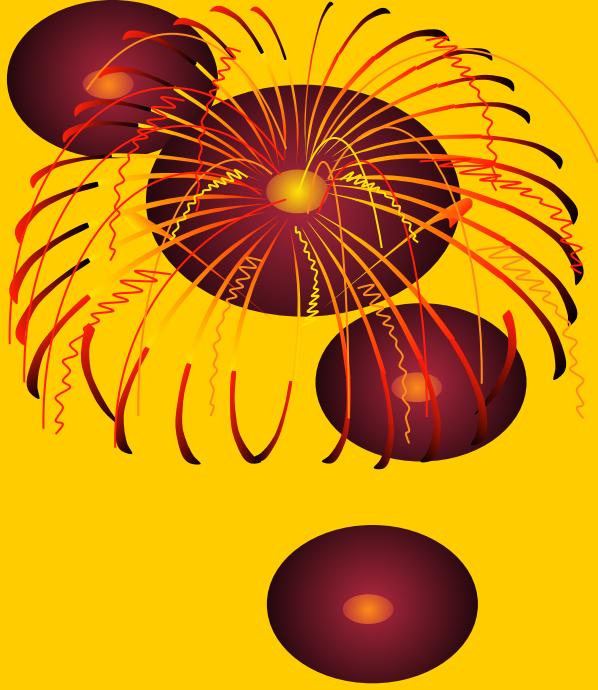

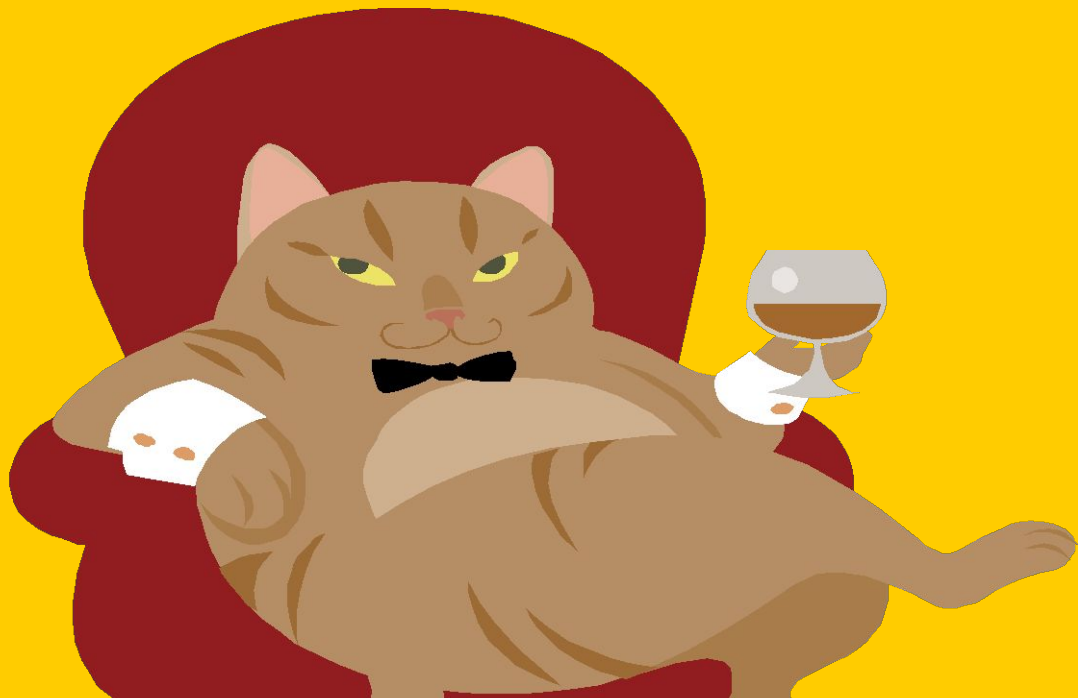

В театре Куклачёва **7** артистов**,** у каждого артиста
по **7** кошек**,** каждая кошка съедает по **7** мышей**,** а
каждая мышка по **7** колосков**,** из каждого колоска
может вырасти по **7** мер зерна**.** Сколько мер зерна
убывает благодаря этим кошкам**?**

АРТИСТОВ**-7**

КОШЕК**-7**

МЫШЕЙ**-7**

КОЛОСКОВ**-7**

МЕР ЗЕРНА**-7**

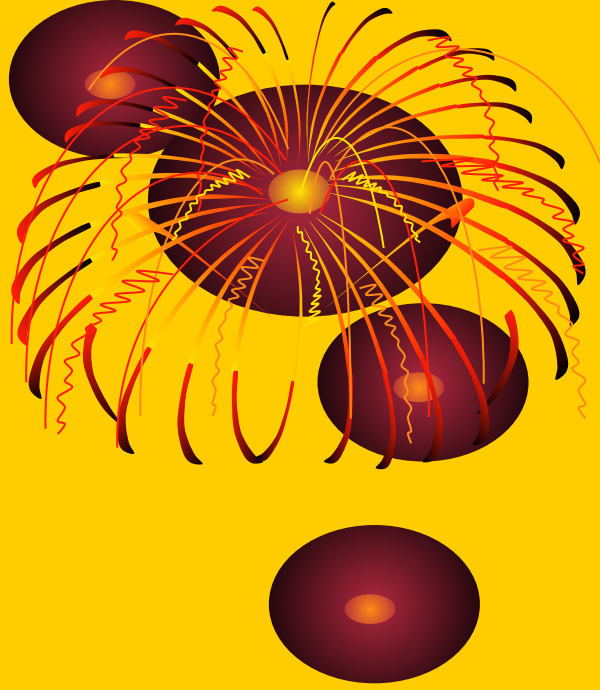

7*7*7*7*7=16807

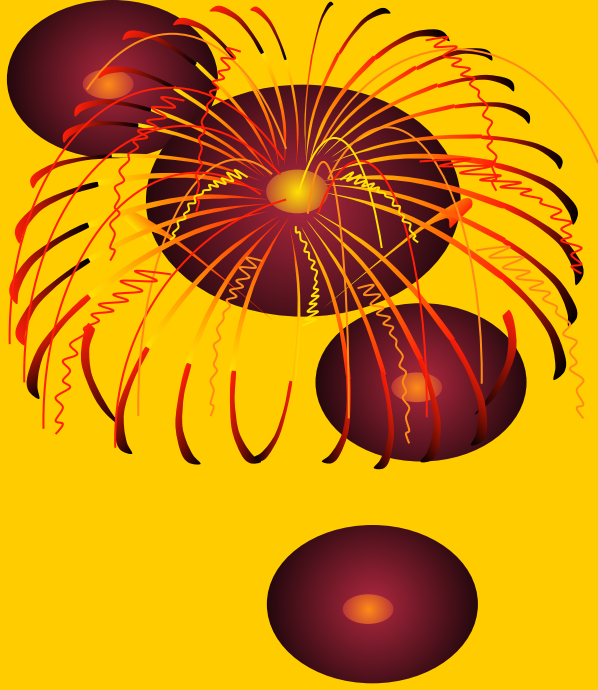

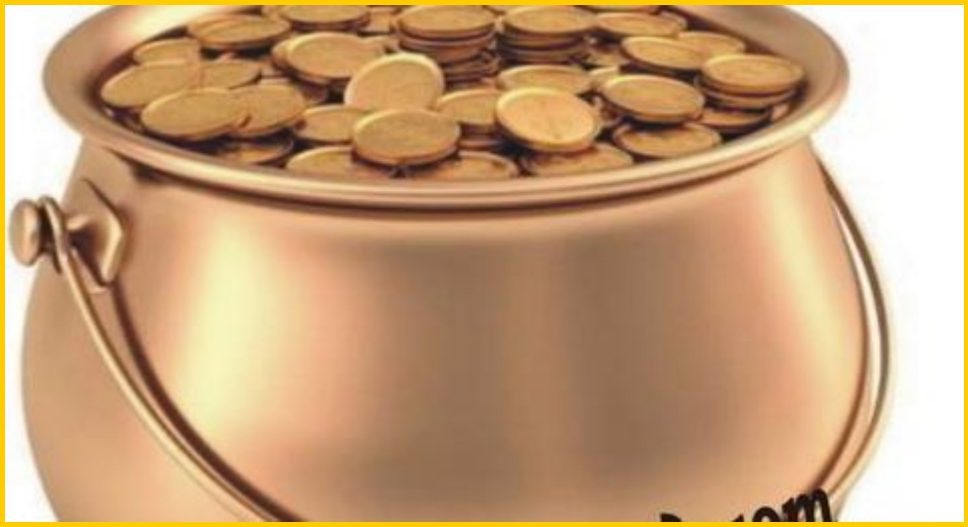

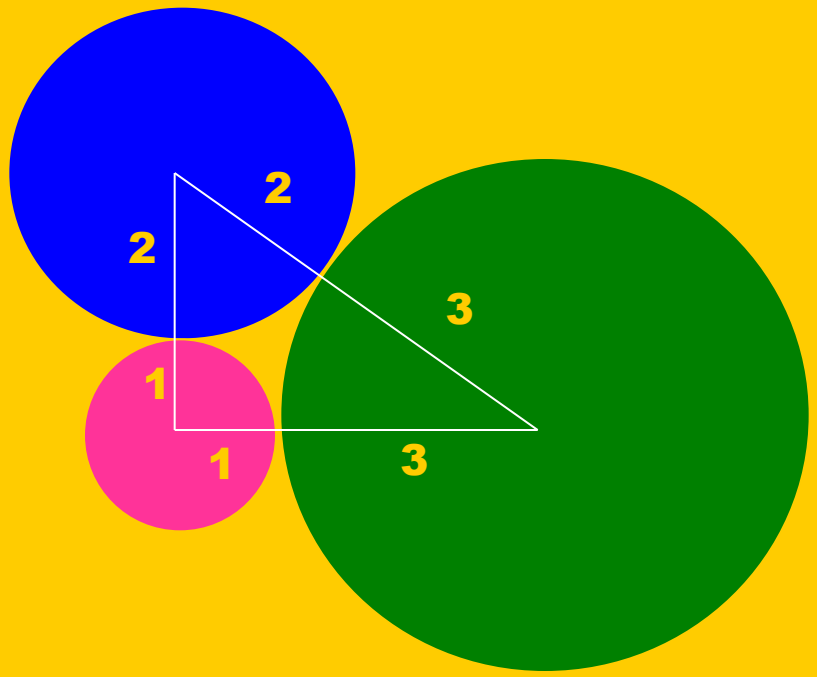

Три монеты лежат на столе, касаясь друг друга, а их
центры образуют прямоугольный треугольник.
Приведите их размеры, выраженные наименьшими
возможными целыми числами.

2
2
3
1
1
3

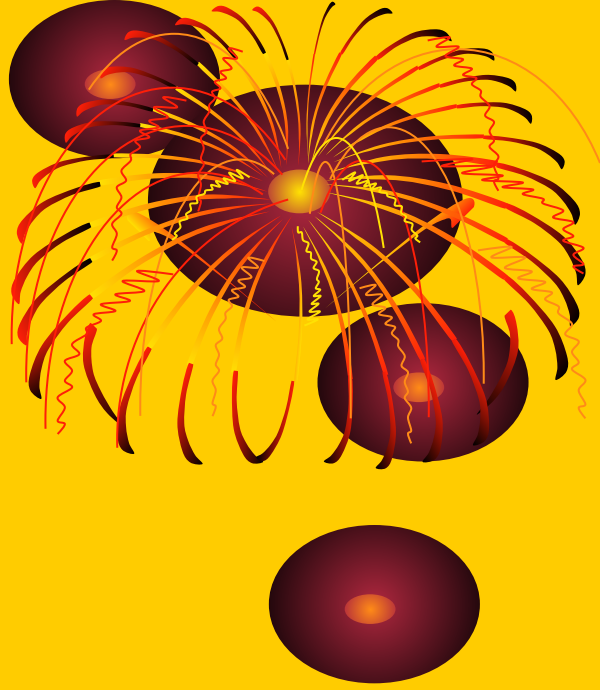

ОДИН ДЕНЬ В ЦИРКЕ

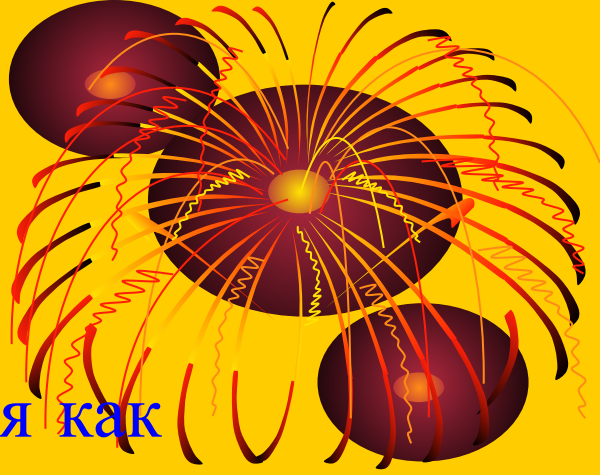

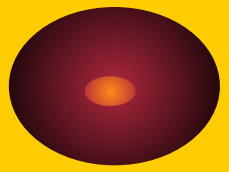

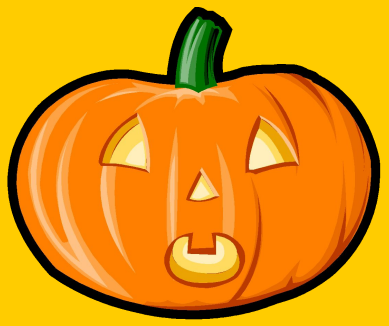

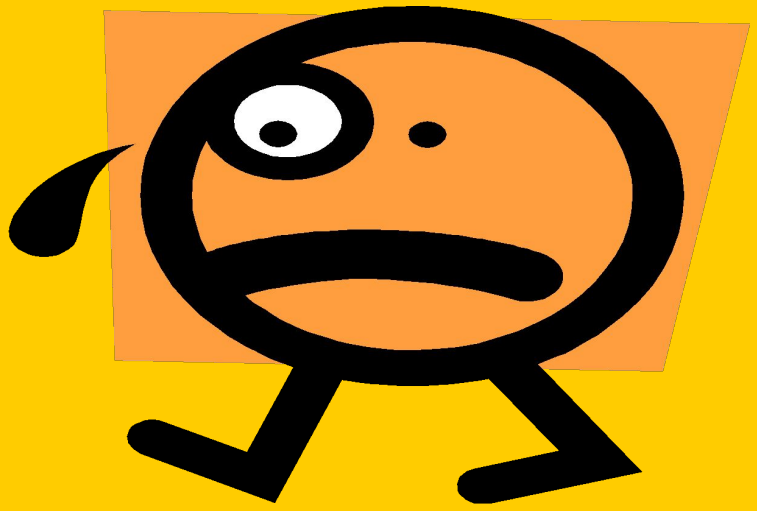

- КОНКУРС ХУДОЖНИКОВ

Нарисовать портрет Фунтика, используя как можно
больше геометрических фигур.

КОНКУРС ДРЕССИРОВЩИКОВ

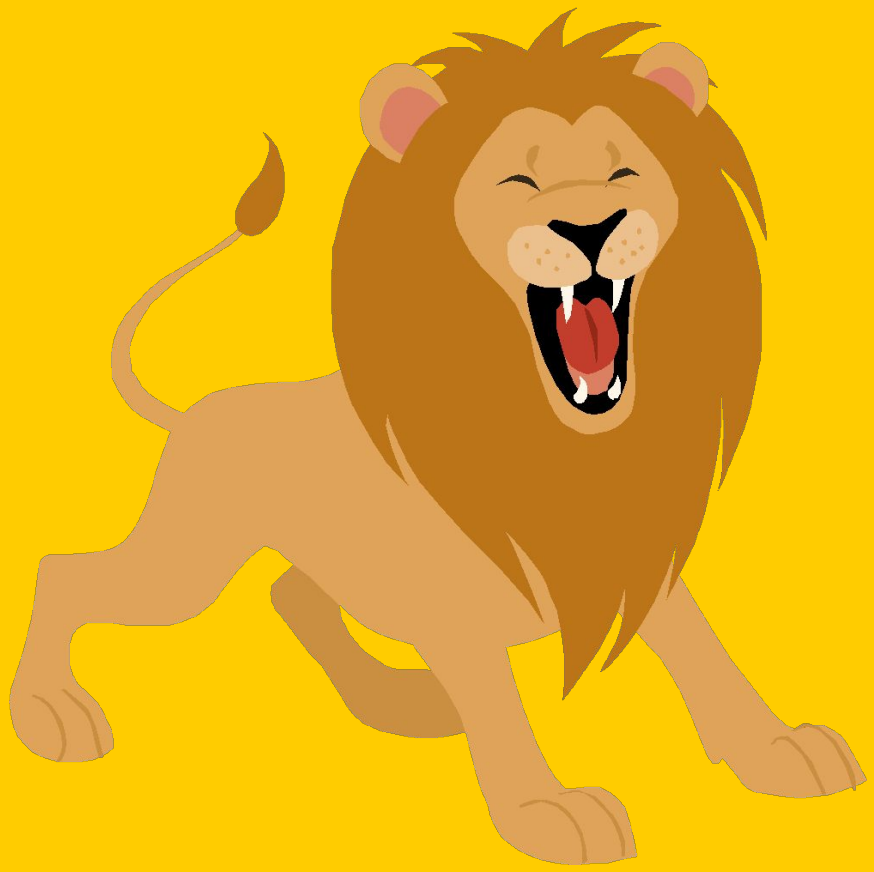

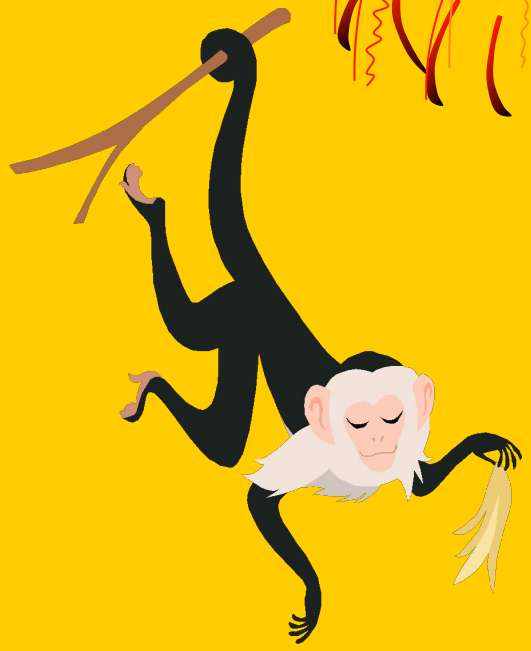

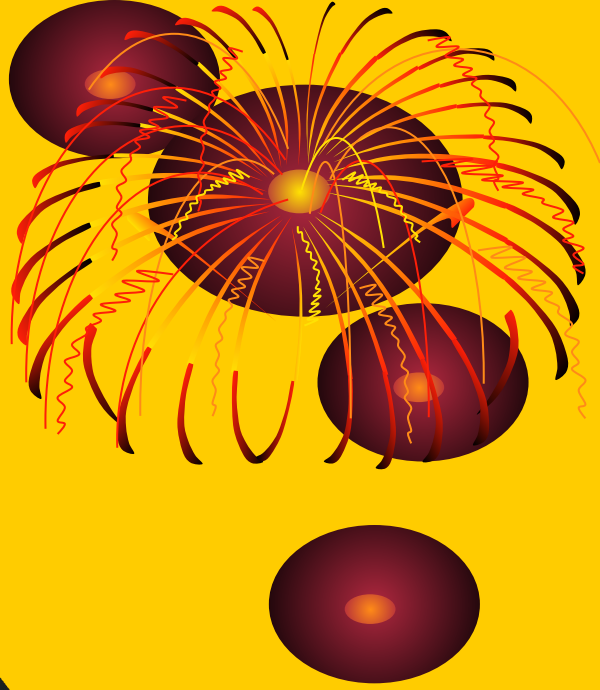

1

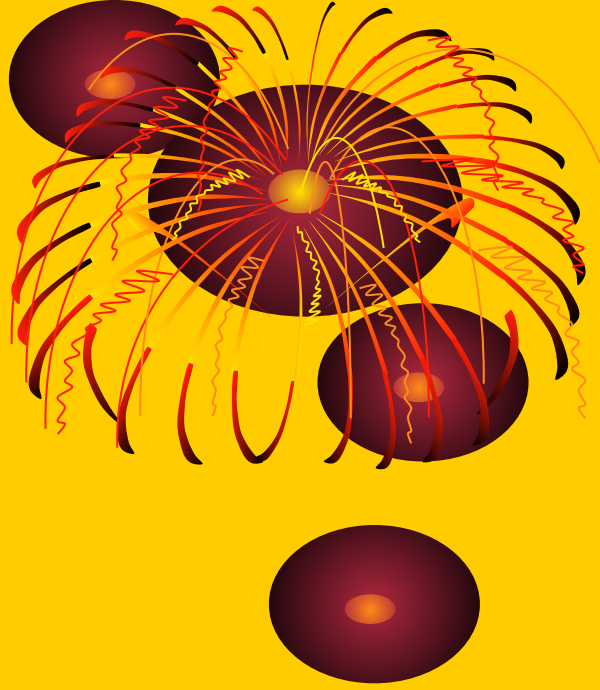

А знаете ли вы где было зарождено роковое число **13?**

А**)**В древнем Вавилоне

Б**)**В древней Греции

В**)**В древнем Египте

Дайте вариант правильного ответа из перечисленных

2

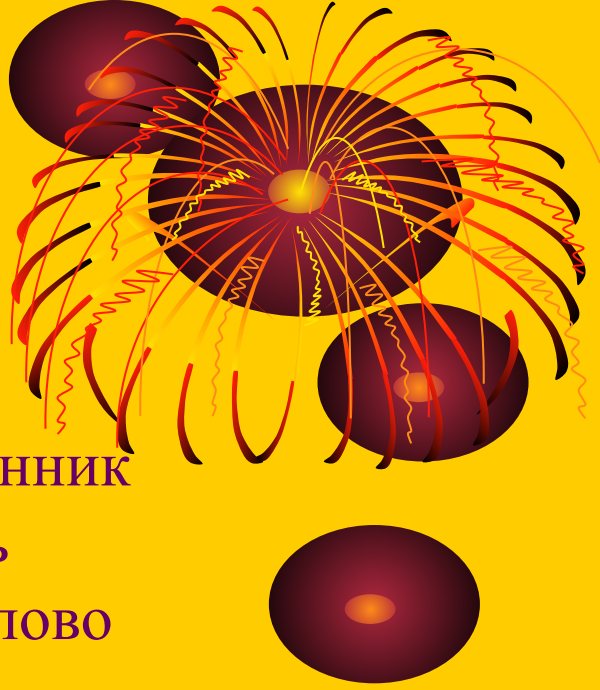

В **13** веке известный итальянский путешественник Марко Поло посетил Китай**.**Чтобы выразить несметные богатства страны он придумал слово **«**миллион**».**Что означает слово**?**

А**)**Очень много

Б**)**Великолепный

В**)6** нулей и одна единица

Г**)**Тысячу тысяч

3

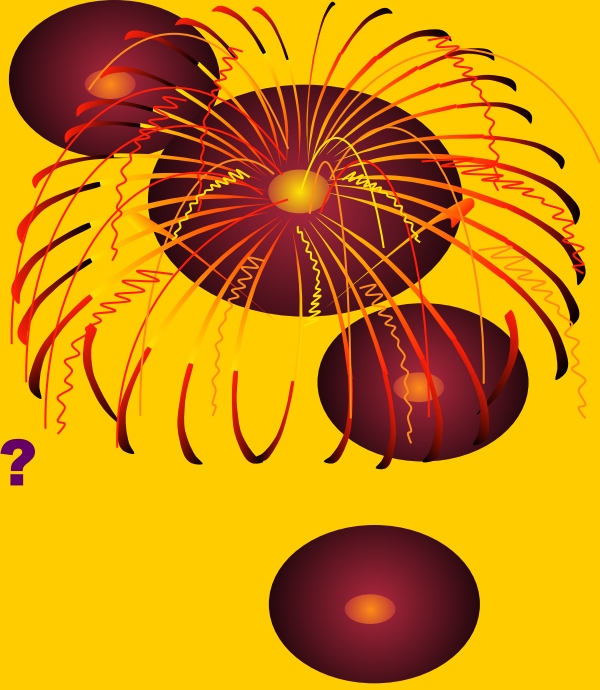

Как с Латинского перевести слово «постулат»?

А)Чин

Б)Требование

В)Доказательство

Г)Заглавие

4

Всем известны четные и нечетные числа.2-четное,3-нечетное число.А как рассматривают **«0» ?**

А)Четное

Б)Нечетное

В)Когда как

Г)Ни то,ни другое

ПРАВИЛЬНЫЕ ОТВЕТЫ

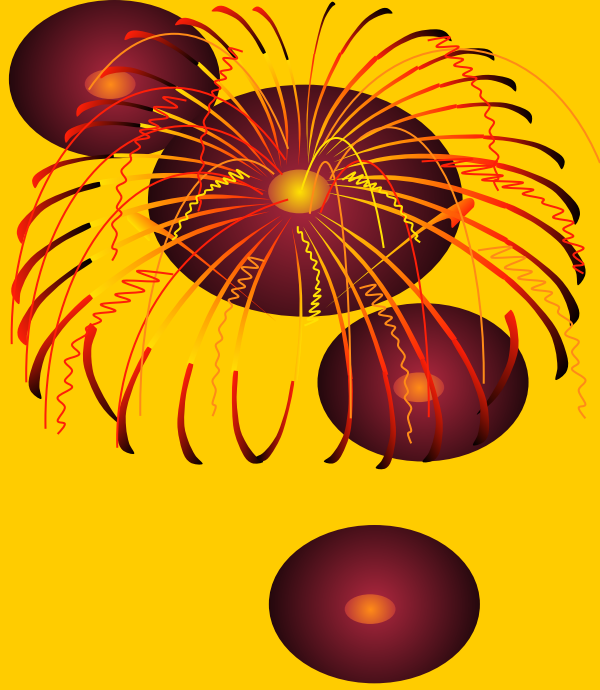

1)В древнем Вавилоне**-**А

2)Тысячу тысяч**-**Г

3)Четное**-**А

4)Требование**-**Б

Ф О К У С Ы

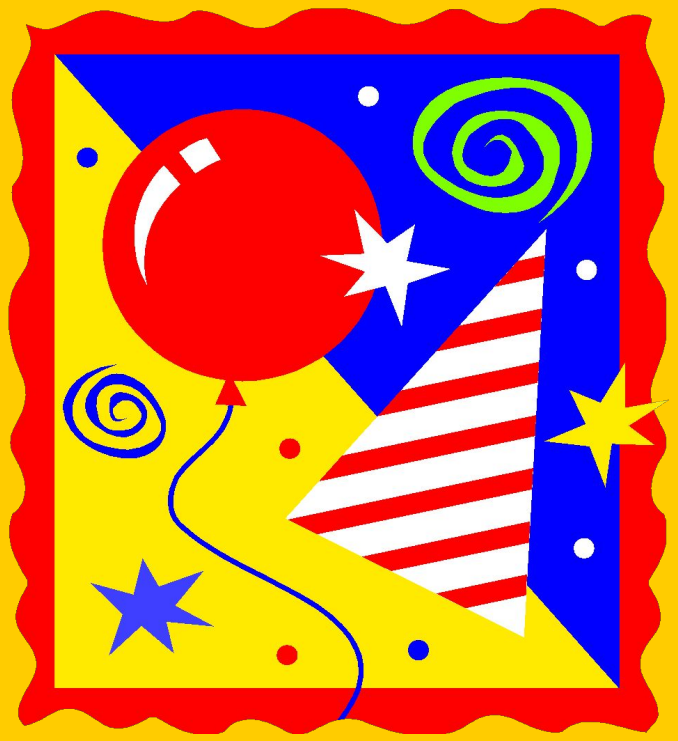

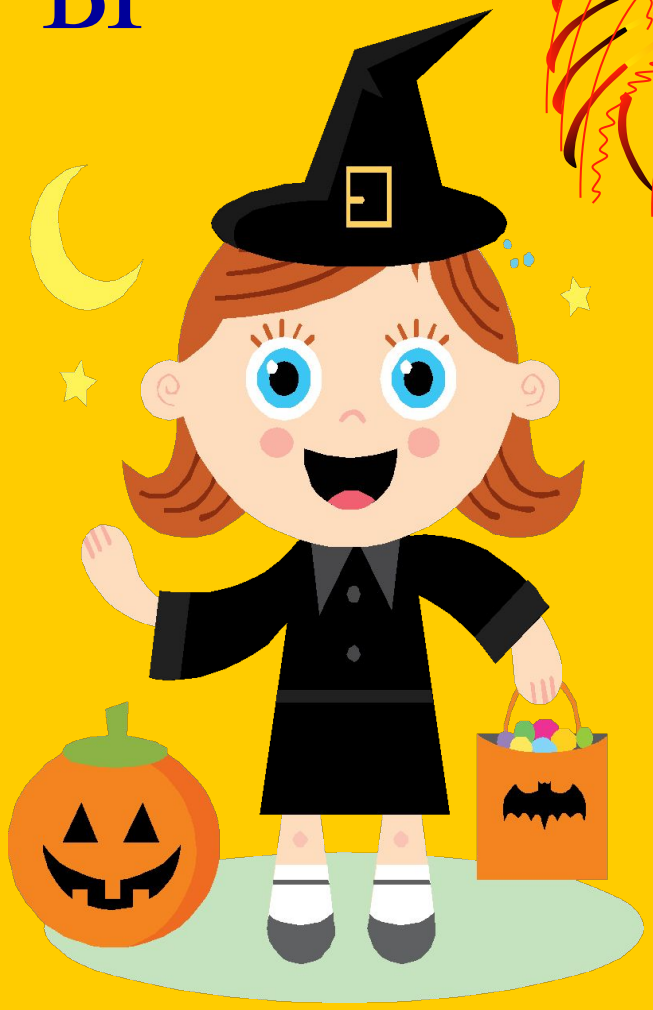

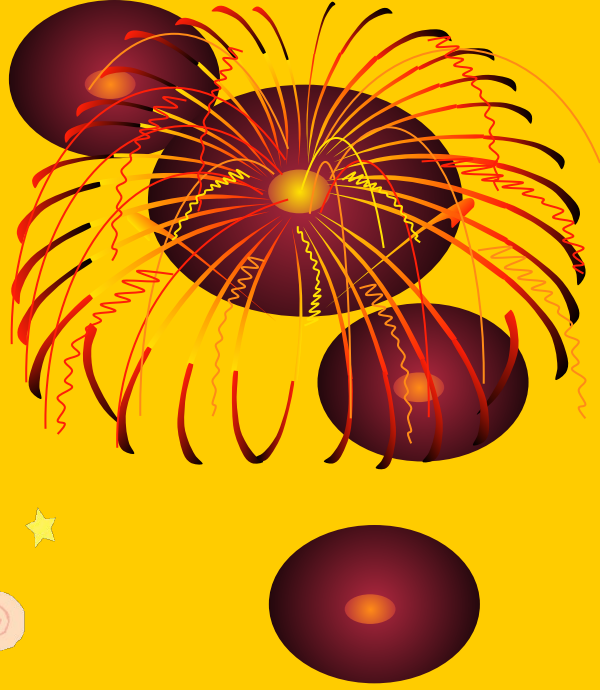

КОНКУРС ЖОНГЛЁРОВ

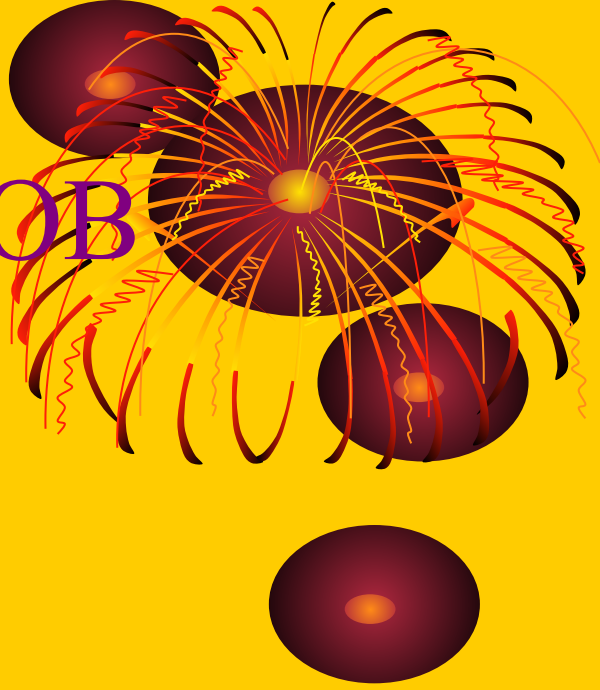

Леонард
Пьер
Франсуа
Рене
Блез
Якоб
Карл

Декарт
Гаусс
Эйлер
Виет
Ферма
Паскаль
Бернулли

Назовите правильные имена математиков.