# Устный счет

| |
|---|
| 140 : 7 = |
| 46 + 38 = |
| 465 * 1 = |
| 100-16= |
| 0 * 124 = |
| 27-27= |
| $3^3$ = |
| 60 – 40 = |
| $2^3$ = |
| $5^2$-5 = |
| $3^2$+18= |
| $6^2$+12 |

| | |
|---|---|
| А | 84 |
| И | 8 |
| Р | 465 |
| П | 20 |
| Т | 45 |
| З | 9 |
| Е | 27 |
| Ж | 41 |
| Л | 0 |

# ПАРАЛЛЕЛЕПИПЕД

# Прямоугольный параллелепипед

# Цель урока:

познакомиться с понятием прямоугольный параллелепипед, его составными частями, их свойствами, нахождением периметра и площадями их составных частей.

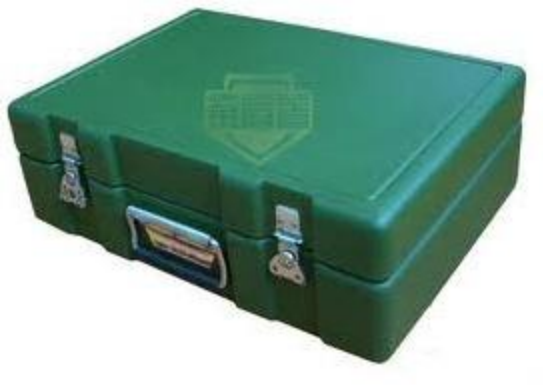

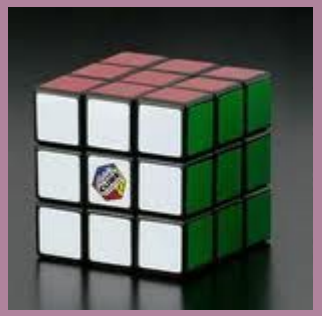

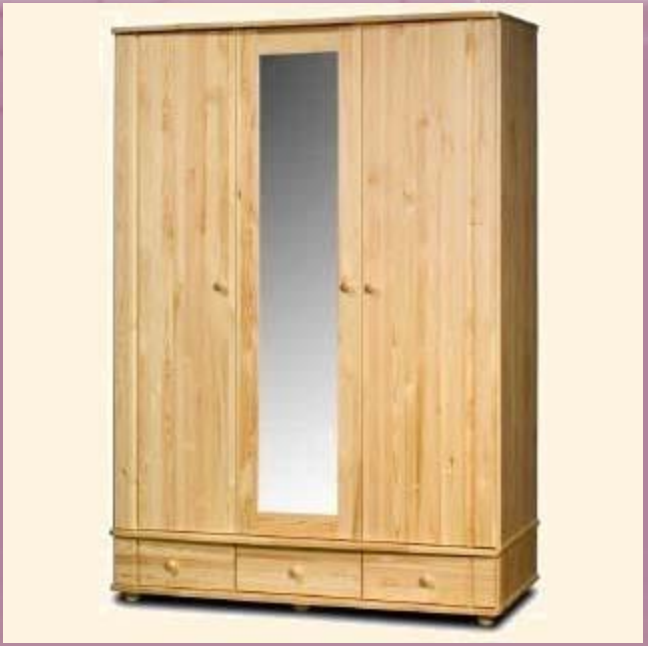

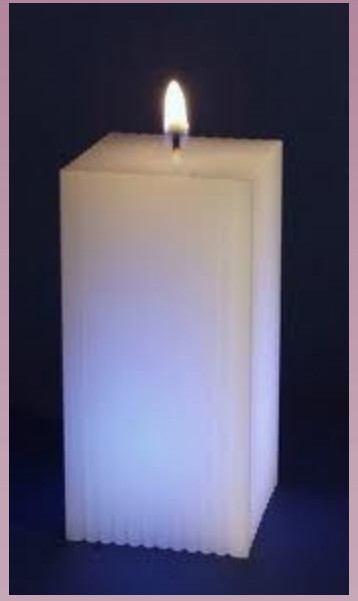

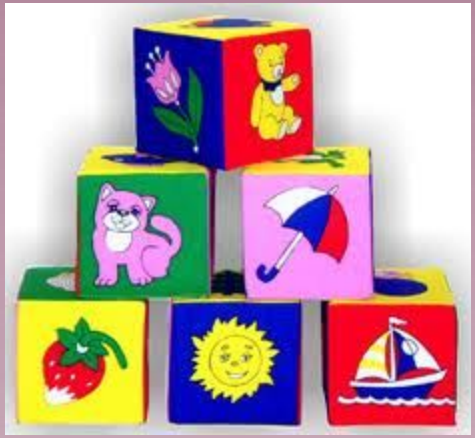

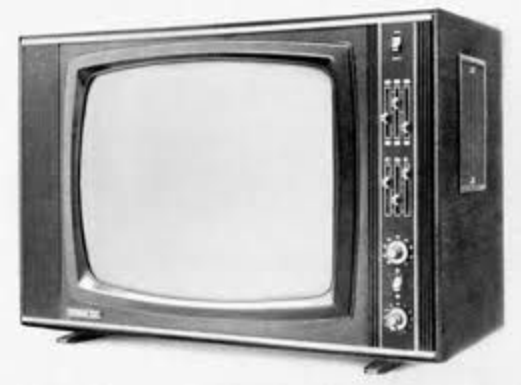

# Прямоугольный параллелепипед

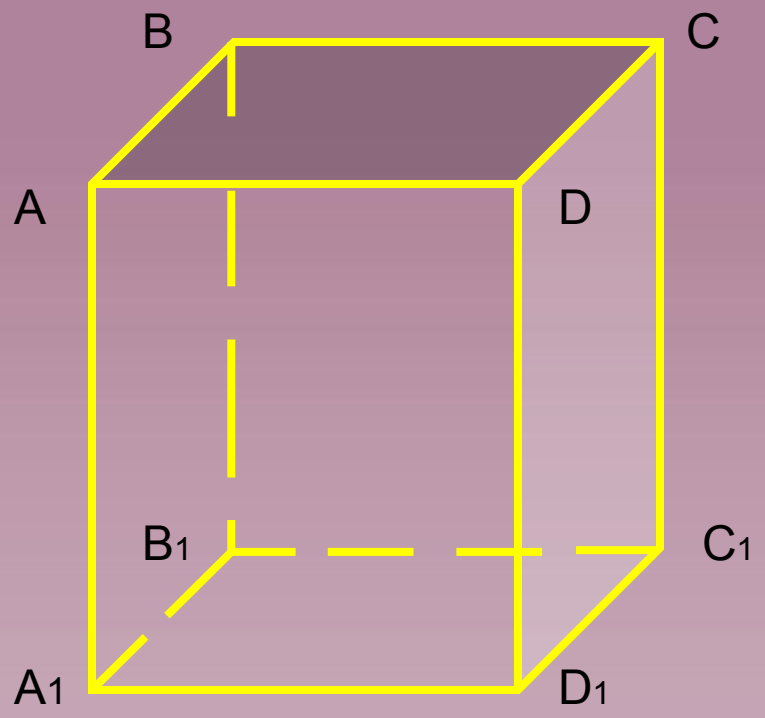

# ГРАНИ

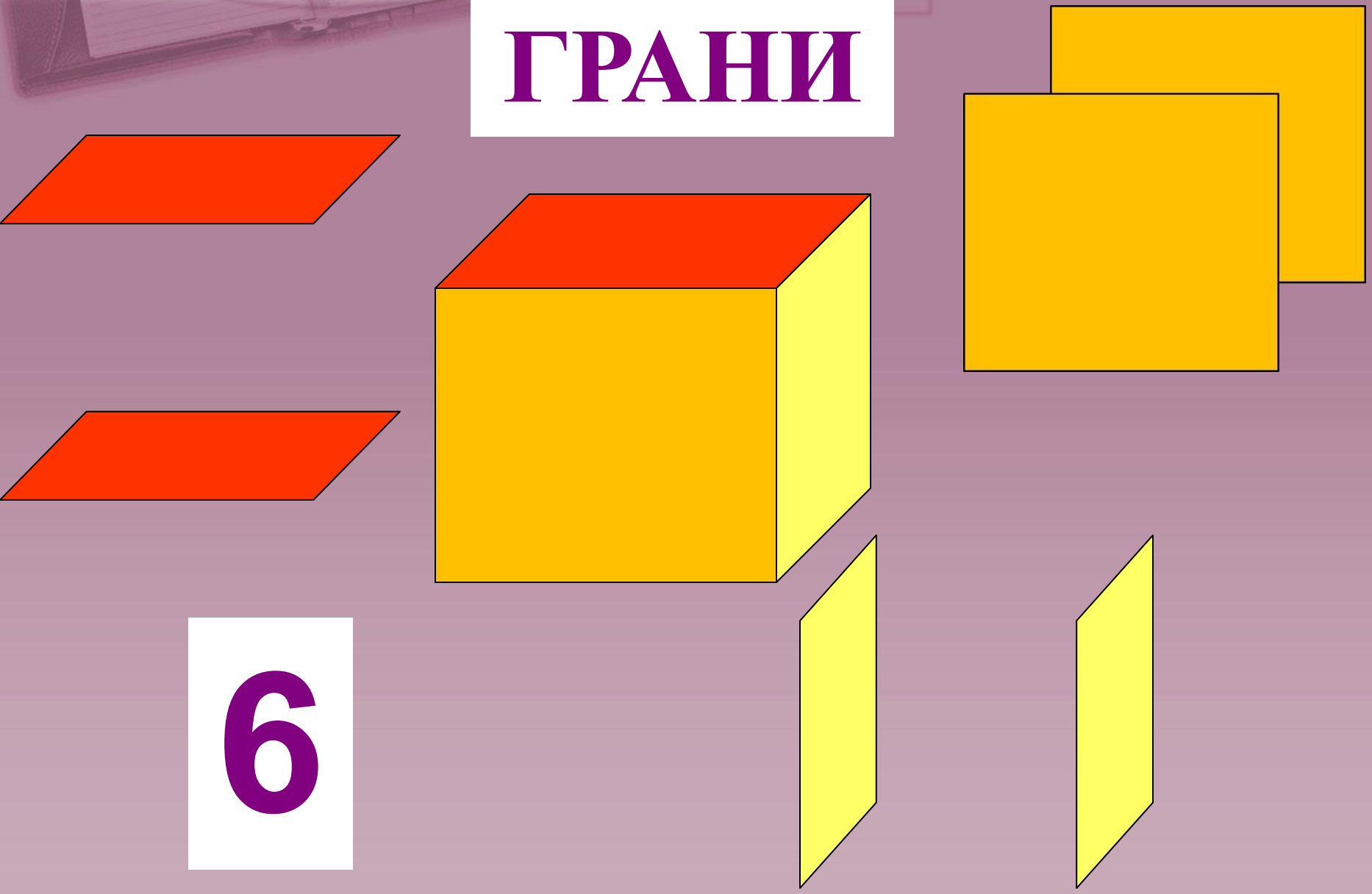

6

# РЕБР

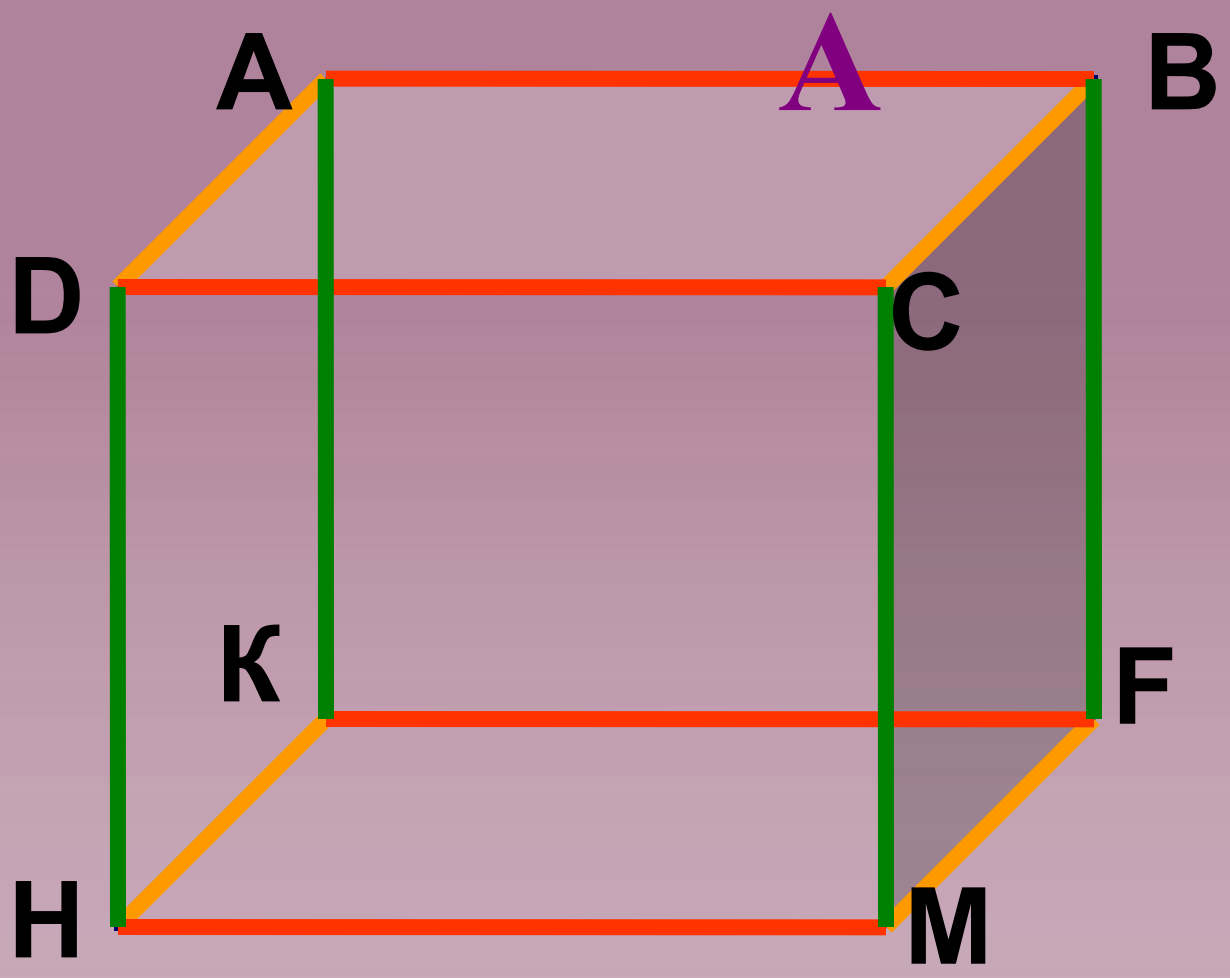


# 12

# ВЕРШИНЫ

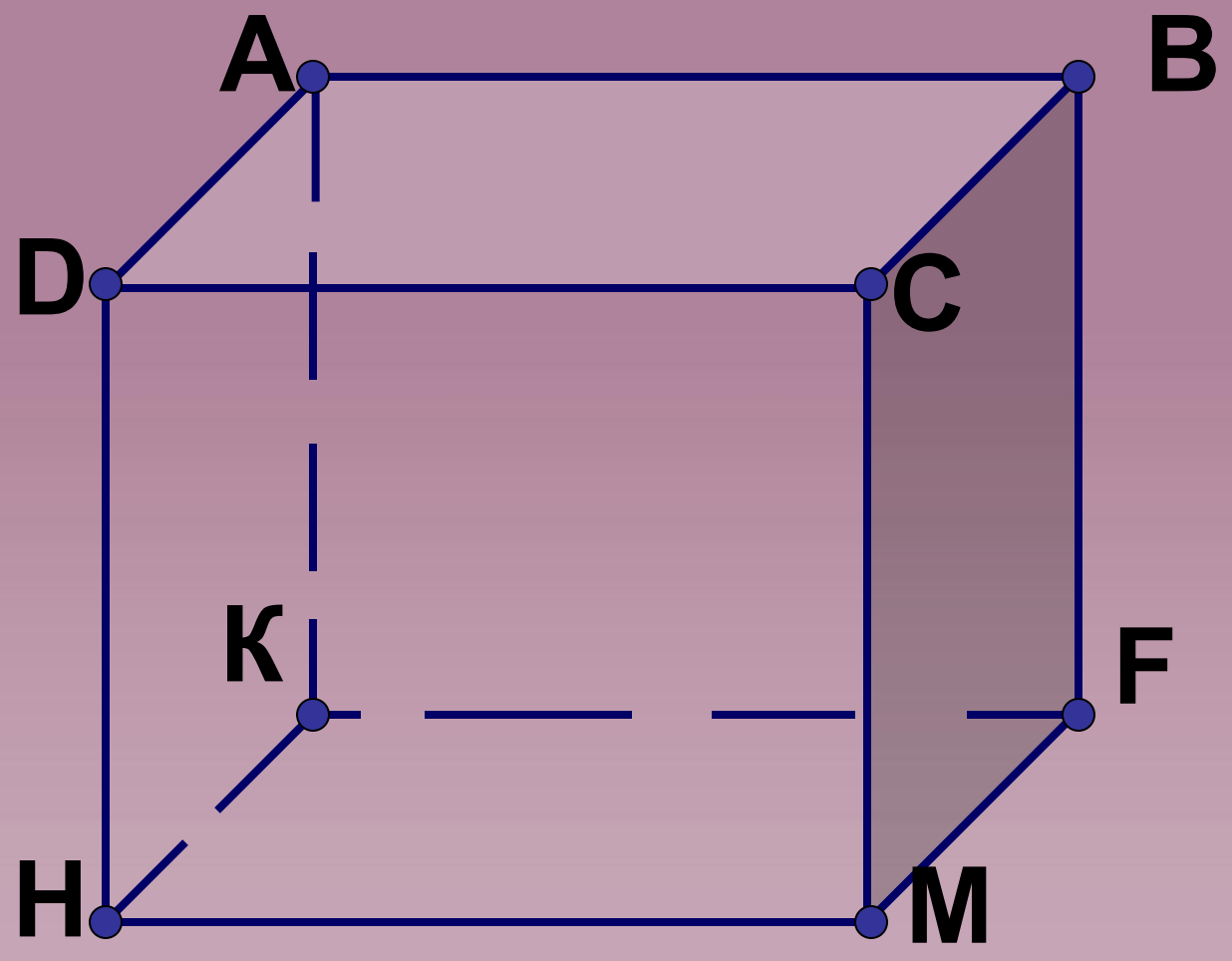


8

# ИЗМЕРЕНИЯ

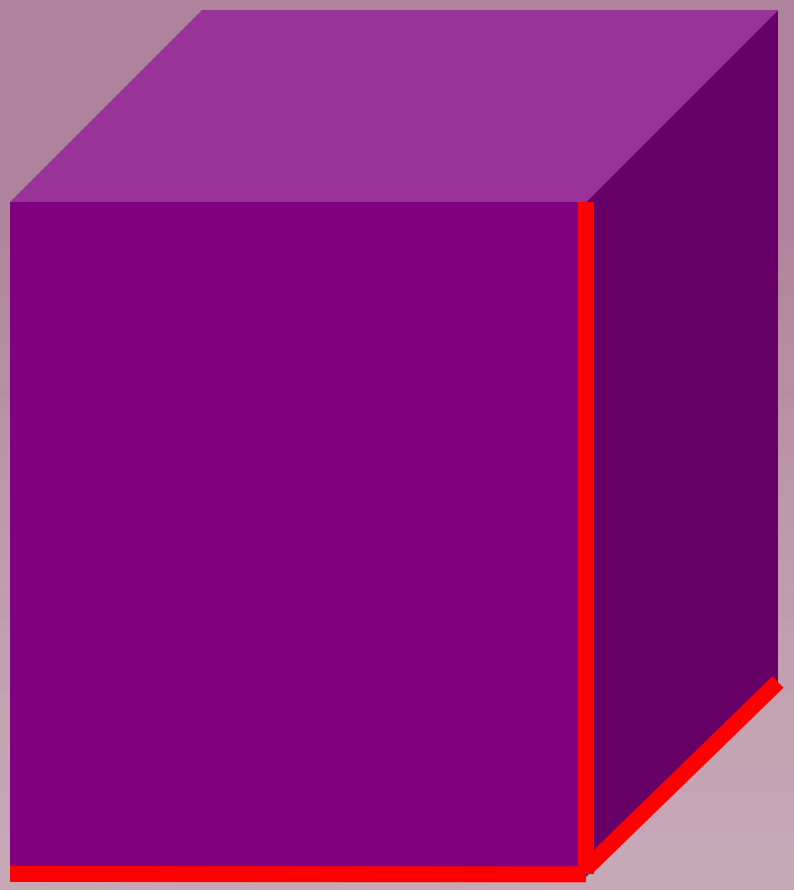

ДЛИНА

ШИРИНА

ВЫСОТА

# ФИЗКУЛЬТМИНУТКА

**длина - 3 см, ширина – 2 см**

1.Сожмите кисть столько раз чему равна площадь прямоугольника. Ответ: 6 раз.

2.Вращайте туловищем столько раз, чему равен периметр прямоугольника. Ответ: 6раз

3.Присядьте столько раз, чему равна площадь квадрата со стороной 3 см. Ответ: 9раз

# Алгоритм построения прямоугольного параллелепипеда

1. Построить прямоугольник заданной длины (а) и высоты (h).

2. Из каждой вершины отложить отрезок, равный половине ширины (в) под углом 45 градусов.

3. Соединить концы отрезков, причем невидимые грани – пунктирной линией.

# РАЗВЕРТКА

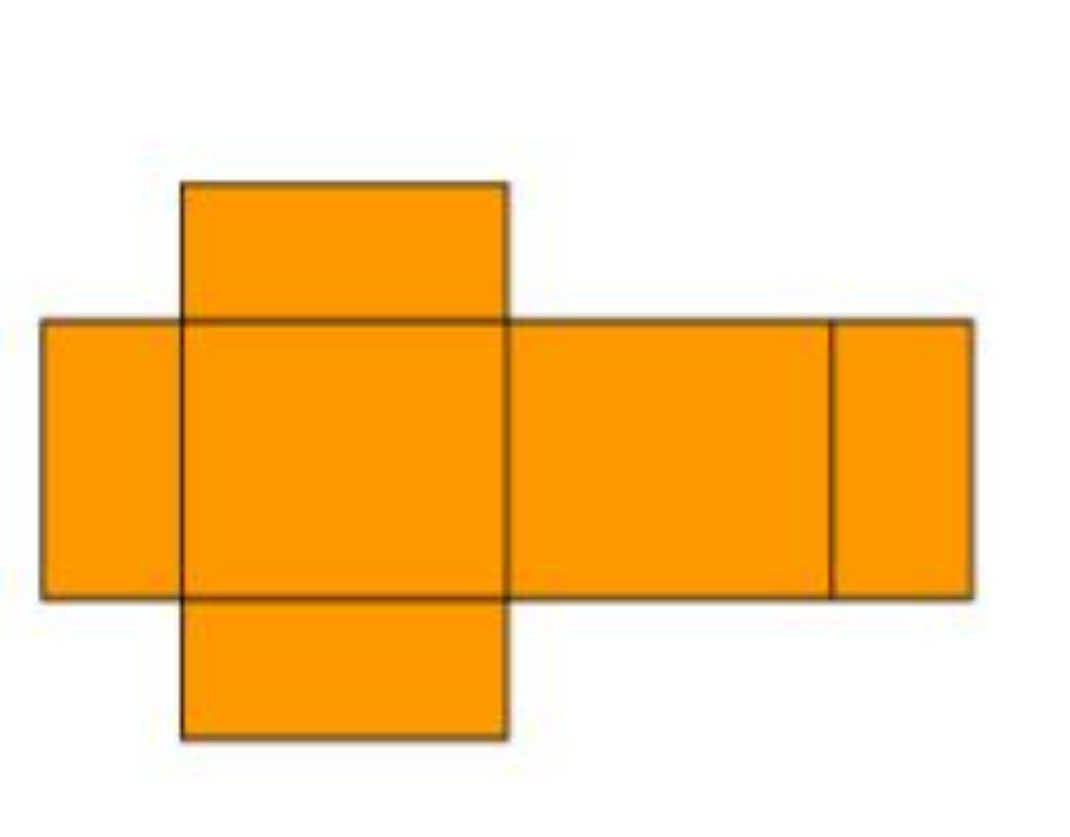

# ЗАДАЧИ НА ЗАКРЕПЛЕНИЕ

**№ 768 учебник**

***Задача № 1.***

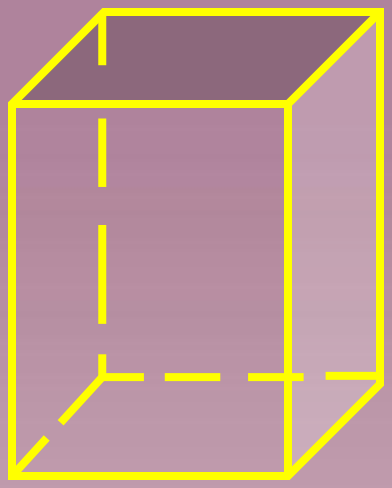

Сколько ушло проволоки на каркас модели прямоугольного параллелепипеда, если его измерения 10 см, 7 см и 5 см?

***Задача № 2.*** Высота прямоугольного параллелепипеда равна 2,4 дм. Длина в три раза меньше высоты, а ширина в 6 раз меньше высоты. Найти площадь основания прямоугольного параллелепипеда.

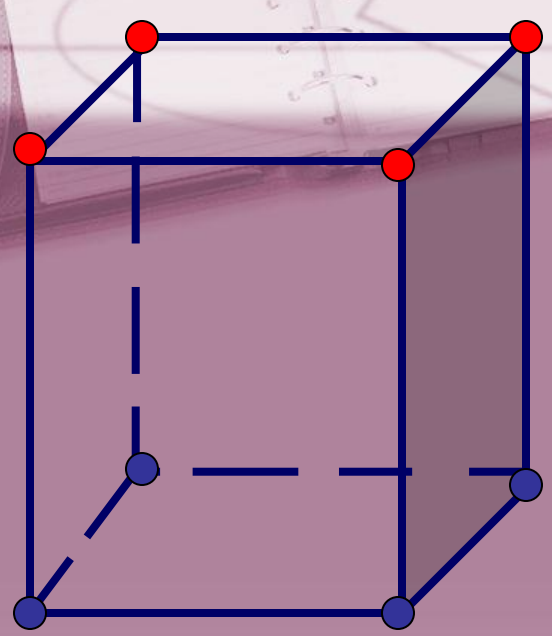

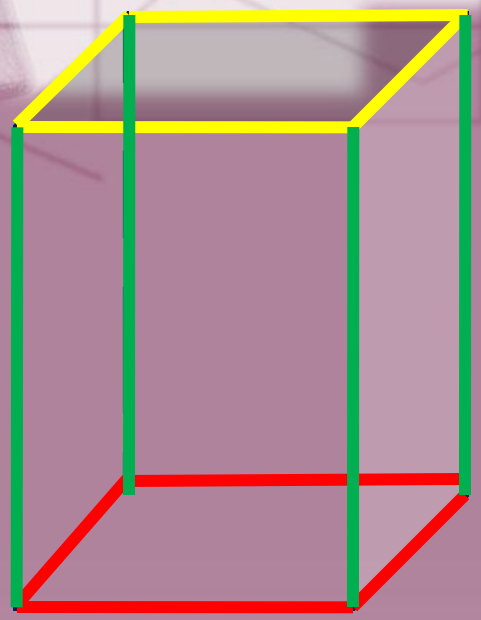

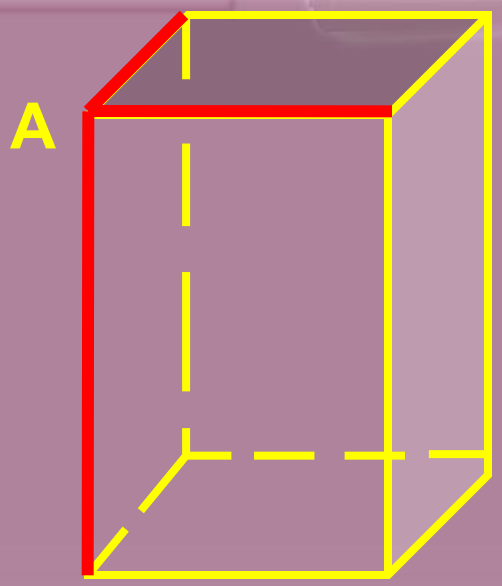
A

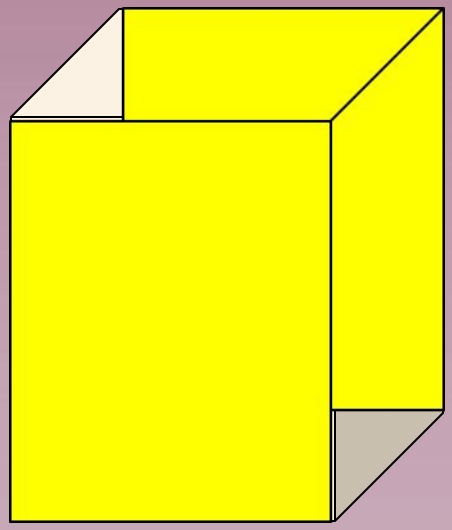

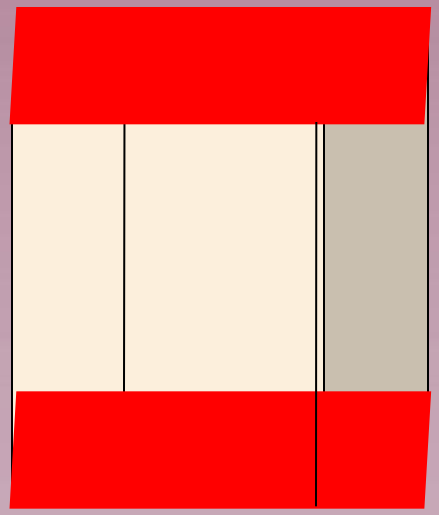

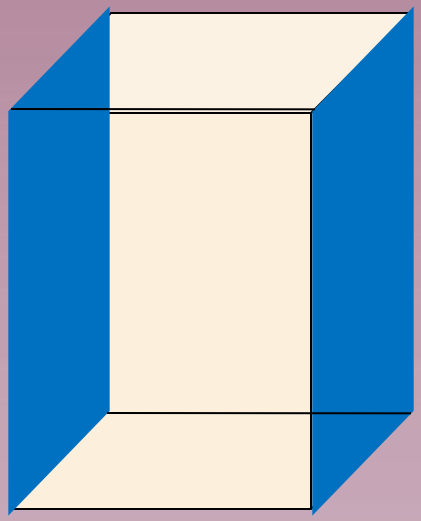

# ДОМАШНЕЕ ЗАДАНИЕ

п.20 № 789, № 792

# РЕФЛЕКСИЯ

На уроке было комфортно и все понятно

На уроке немного затруднялся, не все понятно.

На уроке было трудно, ничего не понял.

# СПАСИБО ЗА ВНИМАНИЕ!