Длина окружности

(6 класс)

Балашова Анна Юрьевна

Учитель математики школа № 5.

Чем больше я знаю,
Тем больше умею.

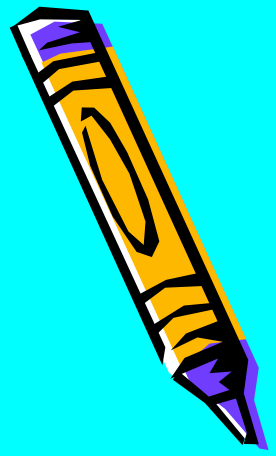

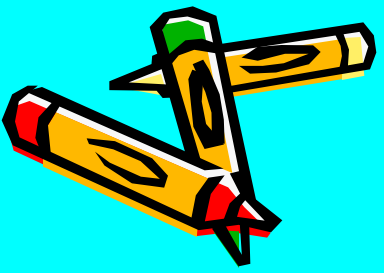

У круга есть одна подруга,
Знакома всем её наружность.
Она идёт по краю круга
И называется…….

ОКРУЖНОСТЬ.

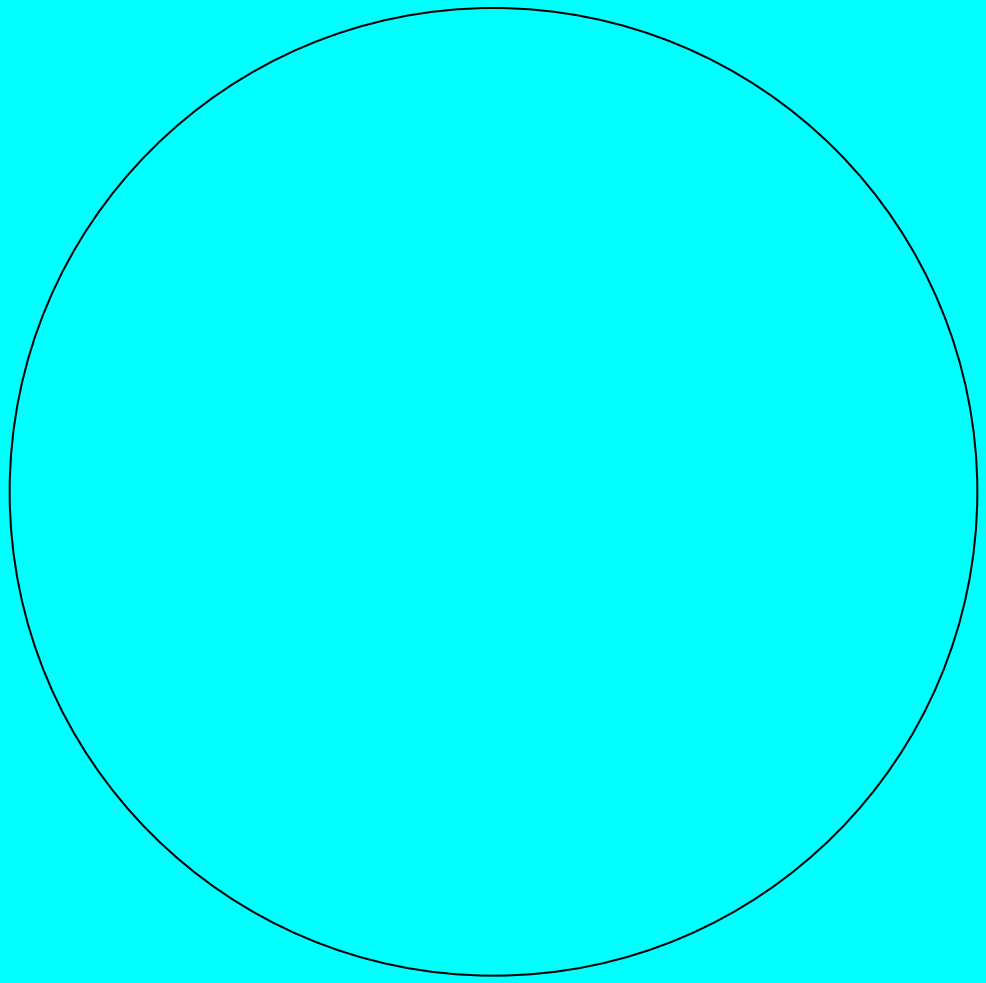

Рисунок 1- окружность.

Практическая работа « Измерение кофейных банок ».

Обозначения:

- C – длина окружности;
- d – диаметр окружности;
- r–радиус окружности.

$\pi \approx 3{,}14$

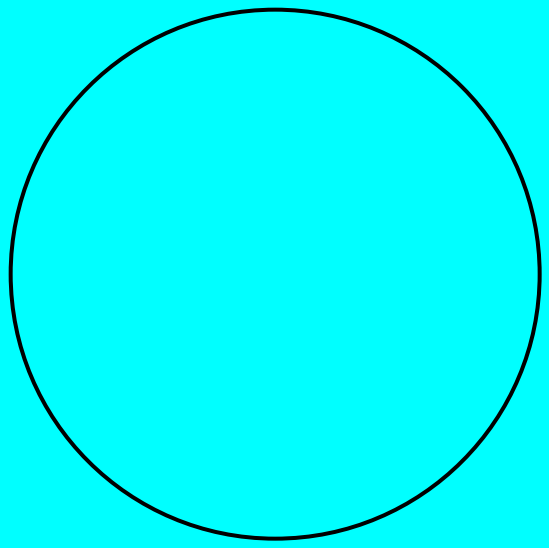

$C = \pi d$

$C = 2\pi r$

В Древнем Египте считали, что π≈3,16.

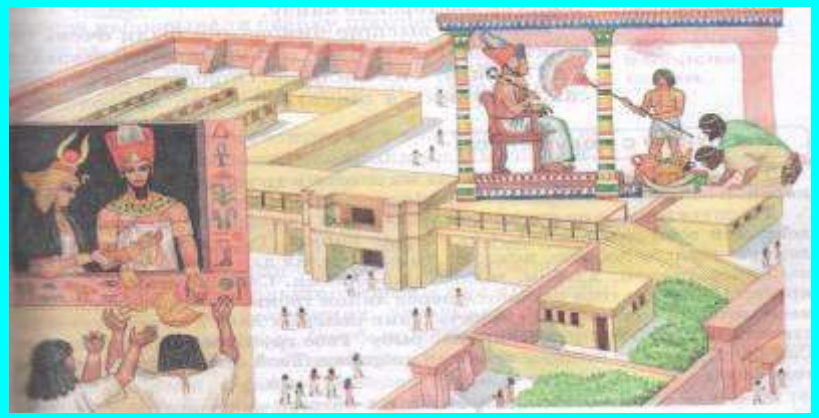

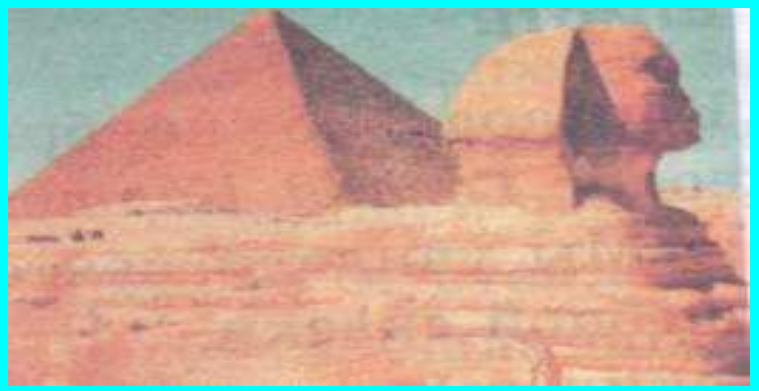

Рисунок 2 – Древний Египет.

В Древнем Риме считали, что $\pi \approx 3{,}12$.

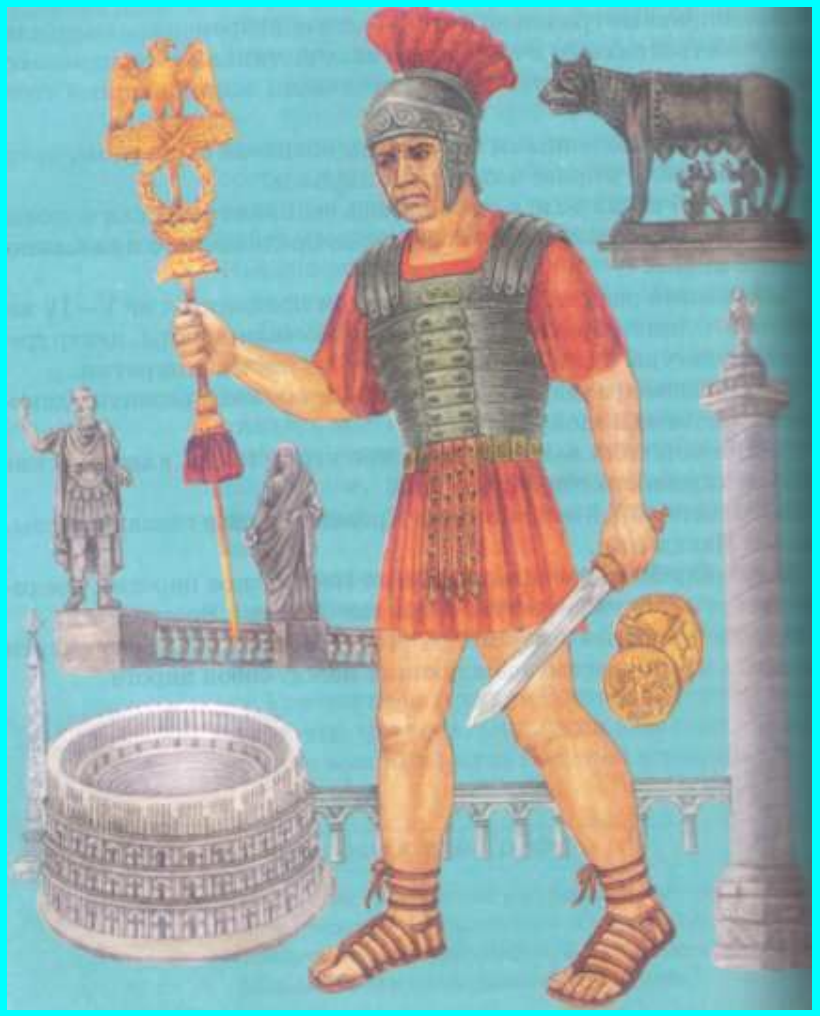

Рисунок 3 – Древний Рим.

Великий ученый Древней Греции Архимед.

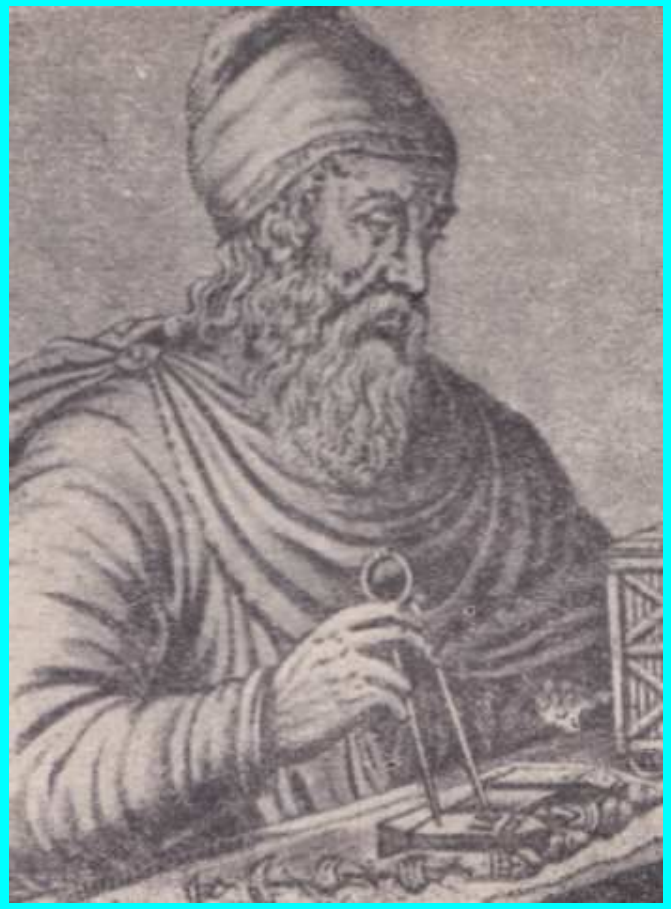

Рисунок 4 - Архимед.

Великий математик Эйлер.

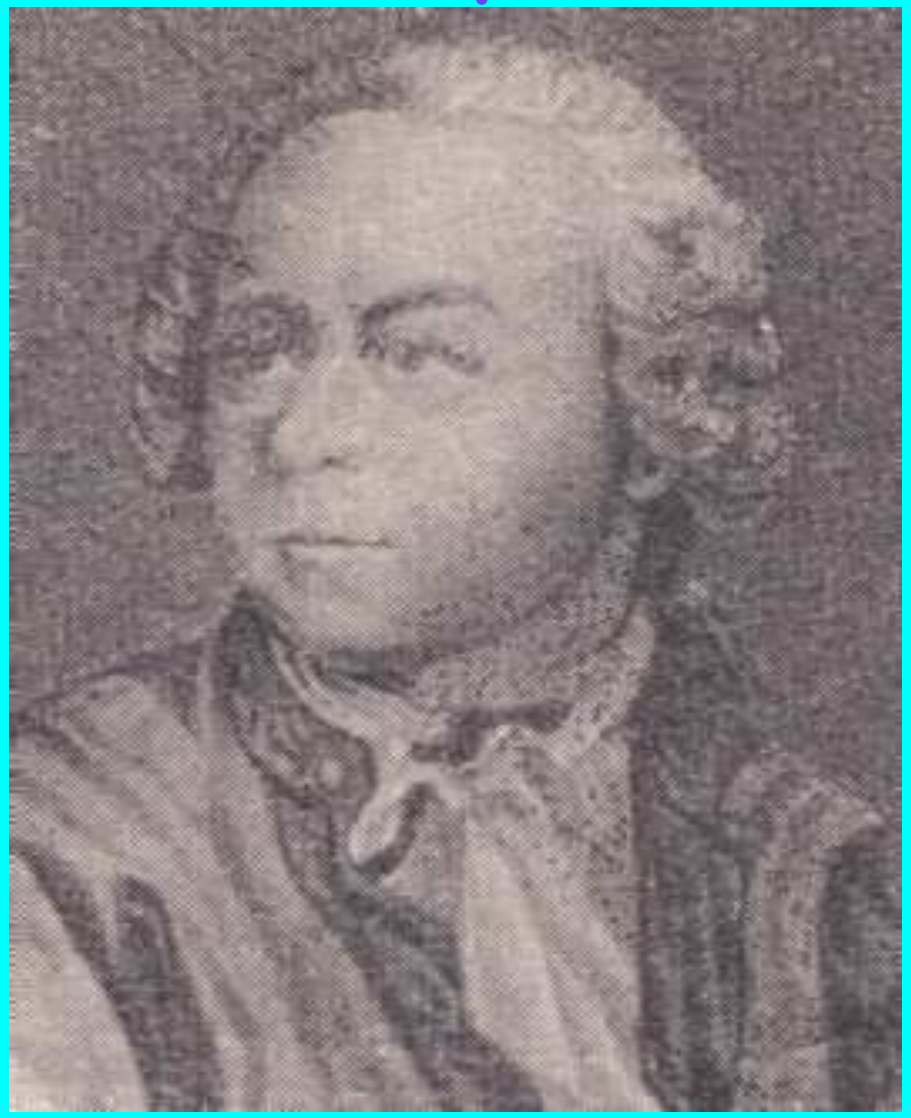

Рисунок 5 – Эйлер.

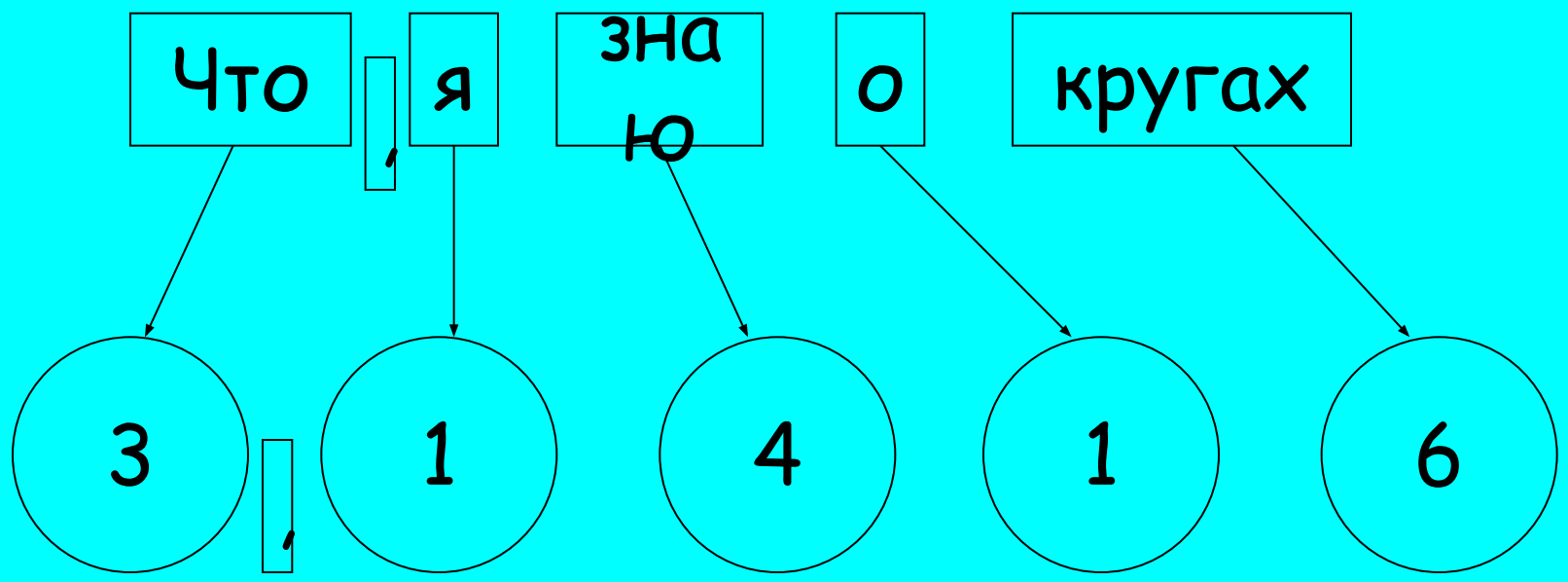

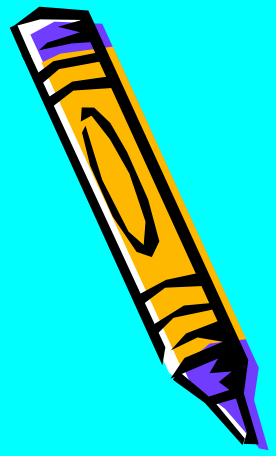

Что
,
я
зна
ю
о
кругах
3
,
1
4
1
6

Ученики организовали соревнование по катанию на велосипедах. В этих соревнованиях нужно было проехать 4 круга по окружности радиусом 3 м. Какое расстояние проехал каждый велосипедист

Спасибо за урок.

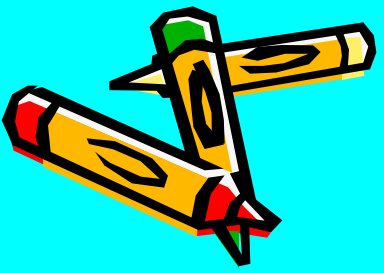