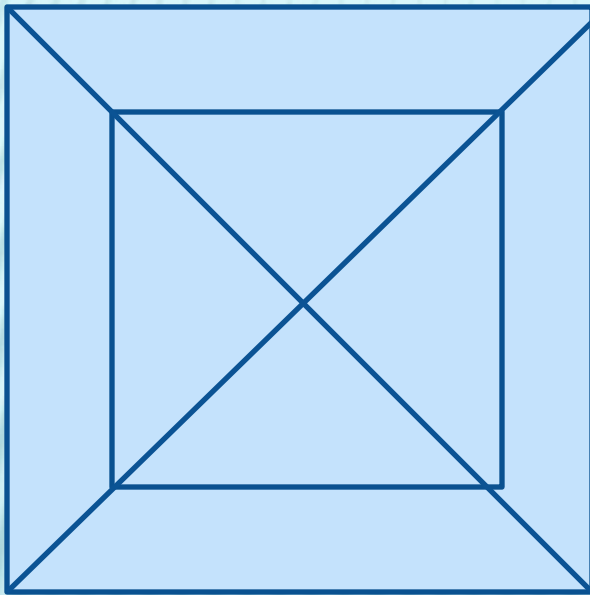



ИЗМЕРЕНИЕ ПЛОЩАДИ

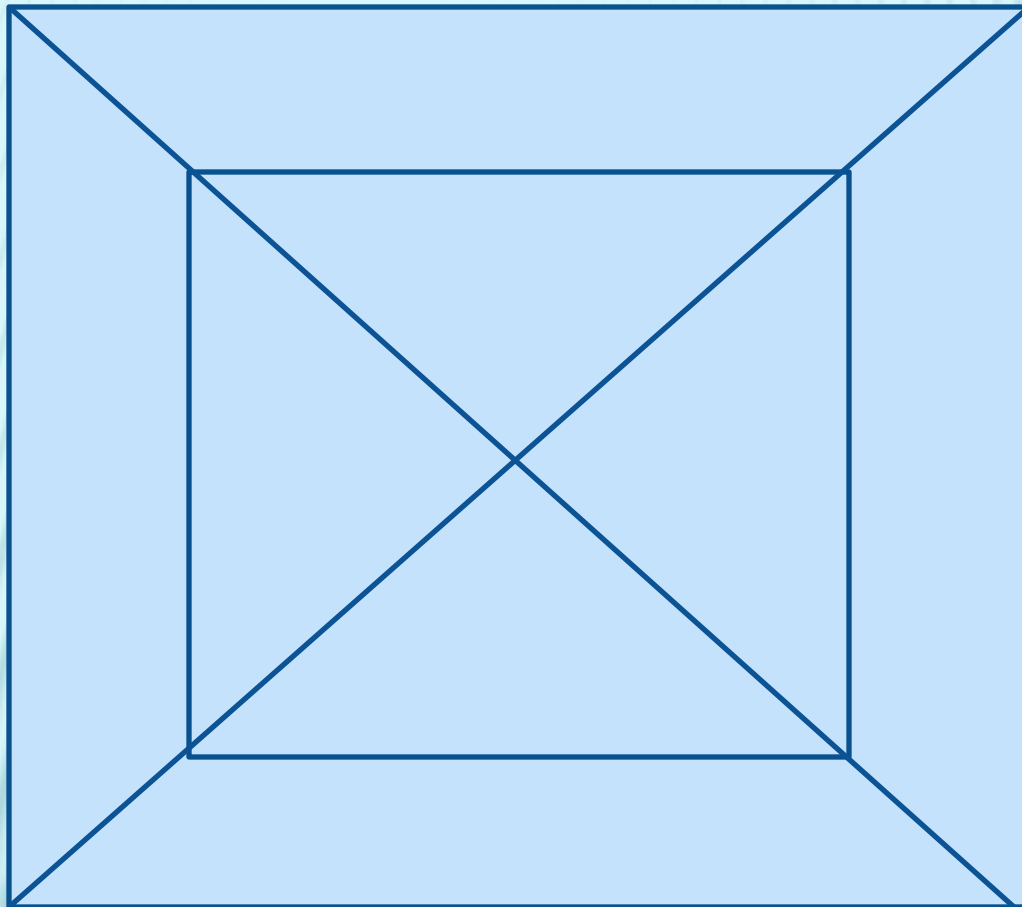







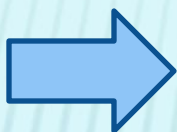
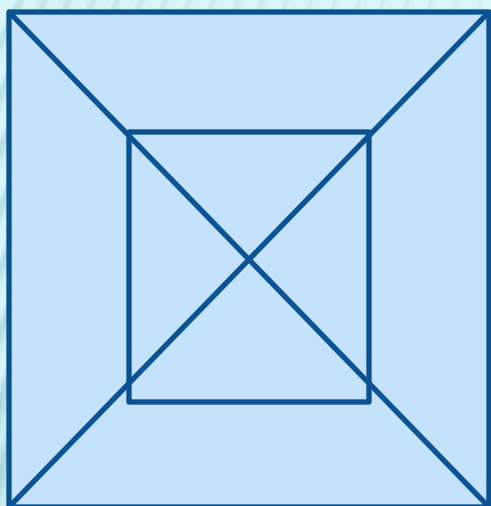


Какая из клякс занимает больше места на листе?









Сосчитай, сколько четырехугольников на конверте.








Найди самый большой четырехугольник.


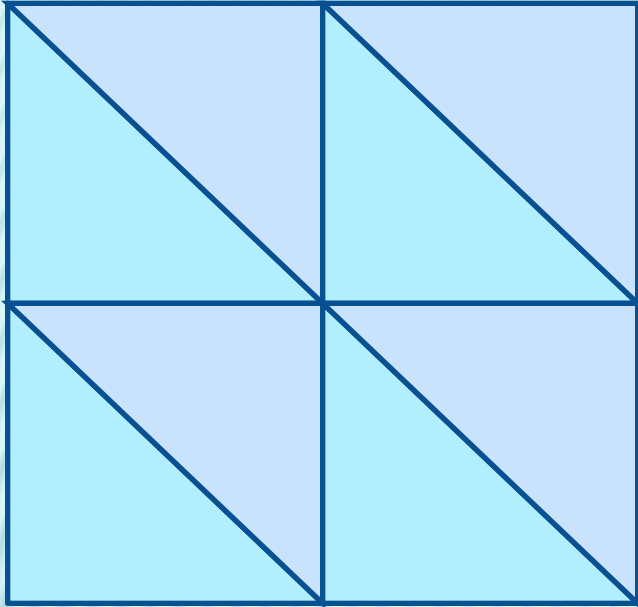




Найди самый маленький четырехугольник




Найди «деталь», меньшую по площади




8

>

4



Сравни фигуры по площади




11


=

11


Какой коврик занимает самую большую площадь?



9




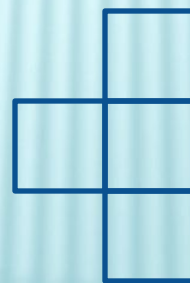



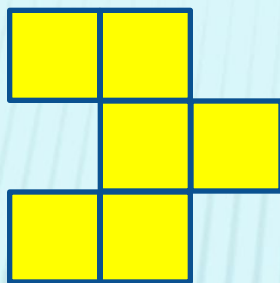
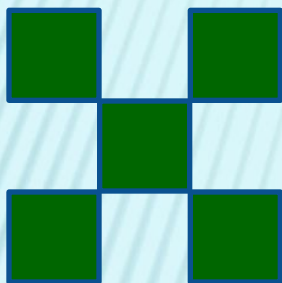
8







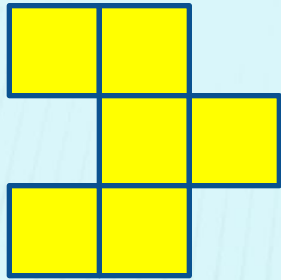



8

Найди фигуры, равные по площади, и закрась их одинаковым цветом:

6 квадратов – желтым, 4 – синим, 7 - красным







Презентацию подготовили:
Перевалова Татьяна Владимировна,
Фоминых Елена Викторовна
педагоги МДОУ №15
г. Богданович Свердловской области

Использованы материалы:

- Рабочая тетрадь «Раз- ступенька, два – ступенька...»
Л.Г. Петерсон, Н.П. Холина;
- <http://www.grafamania.net>.