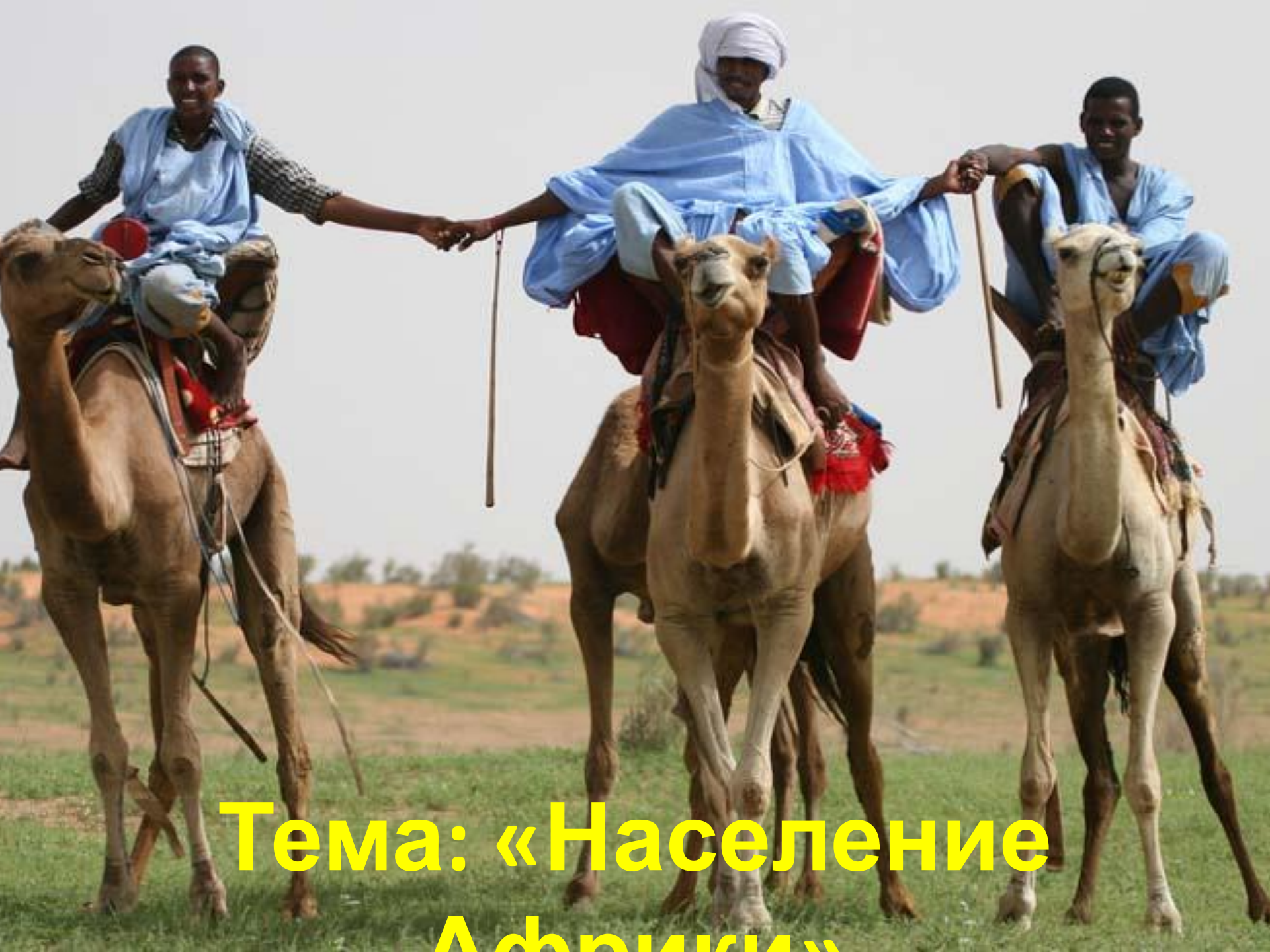

Тема: «Население Африки»

План урока:

1. Особенности размещения населения по территории материка.
2. Расы и народы.
3. Политическая карта Африки.

Д/З - § 20, подготовить сообщение о жилищах африканских народов.

Размещение населения на материке?

ВЫВОД : население по территории материка размещено очень неравномерно.

В области пустынь (Сахаре и Калахари) население размещено редко, некоторые районы совершенно безлюдны.

Сравнительно густо заселены побережья Гвинейского залива, Средиземного моря. Очень высокая плотность населения в дельте Нила, где она превышает 1000 ч/км². км.

Крупнейшие города Африки.

Отметьте на карте Африки города и городские агломерации с численностью населения более 10 млн.	Отметьте на карте Африки города с численностью населения от 1 до 5 млн. человек.

ЛАГОС, КАИР

Отметьте на карте страны Африки с минимальной плотностью населения!!!

Западная Сахара, Намибия.

Расы и народы.

Европеоидная раса

Негроидная раса

Южнее Сахары

Экваториальные леса

Пустыни и полупустыни

Монголоидная раса

1. **Где живут?**
2. **Народы.**
3. **Характерные черты лица.**

Европеоидная раса.

- Живут на севере Африки.
- Арабские народы – египтяне, ливийцы, алжирцы; берберы.

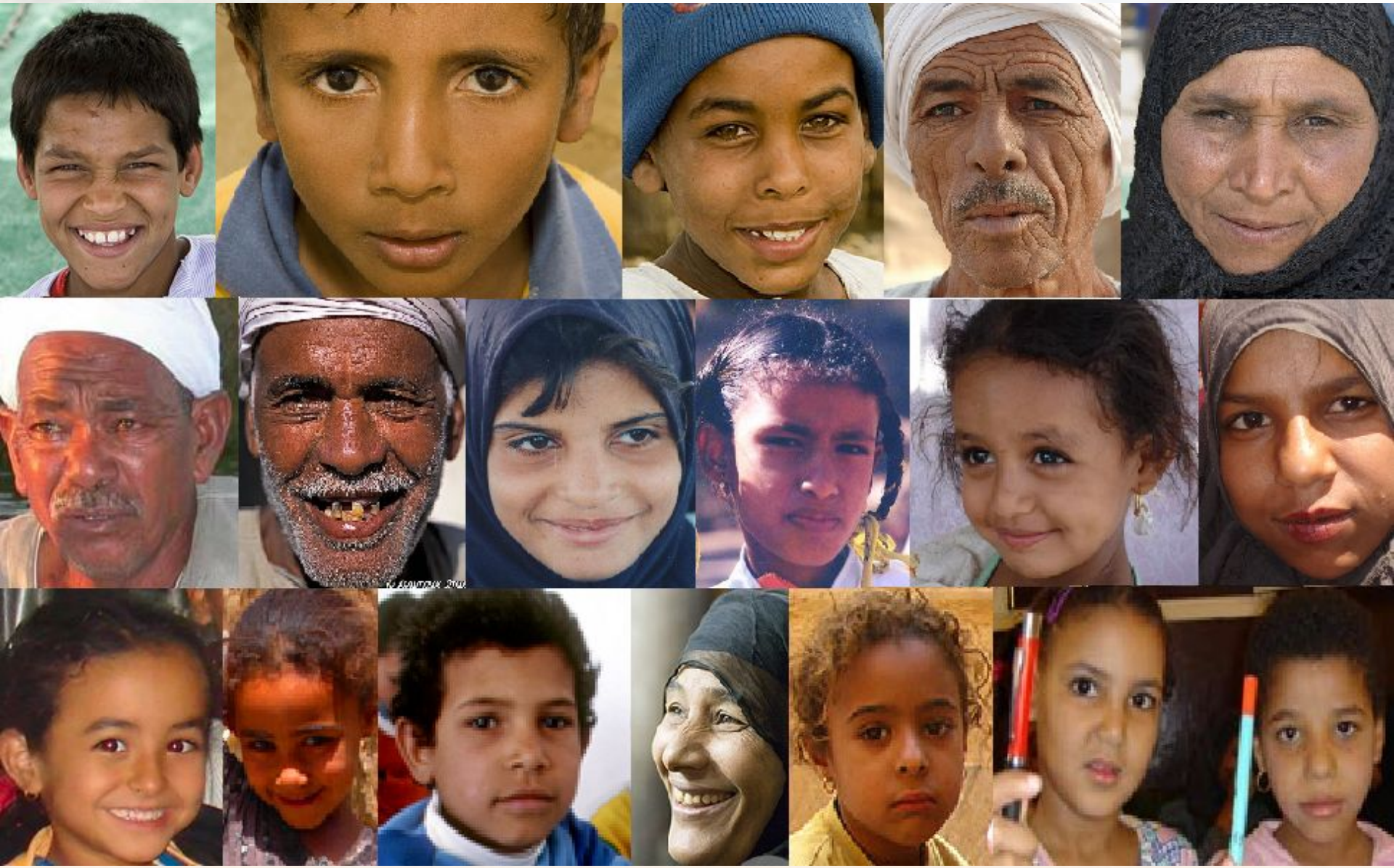

- Смуглая кожа, темные волосы и глаза, узкий нос, овальное лицо.

Негроидная раса.

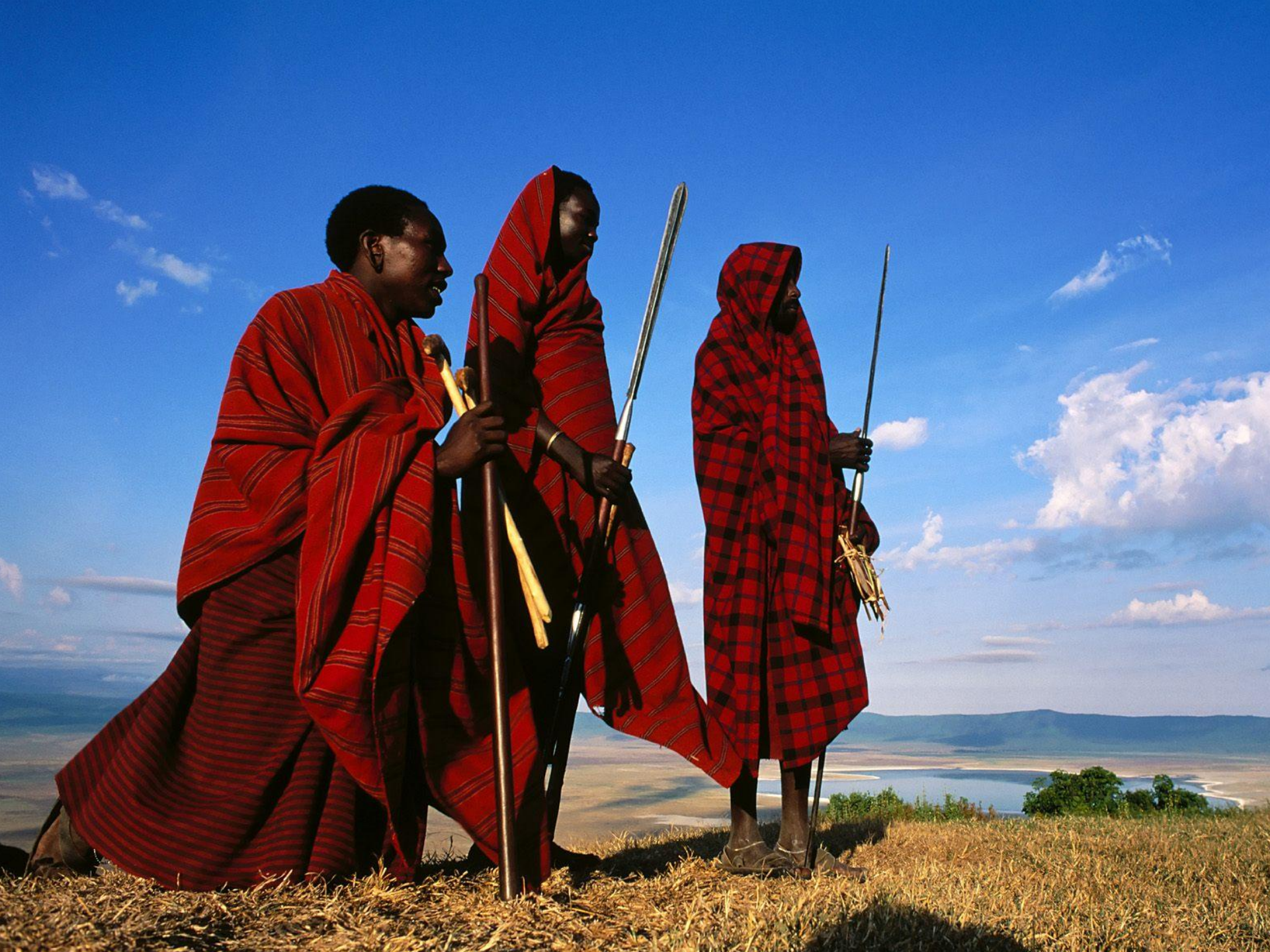

- В саванах – нилоты, тутси, хими.
- Самые высокие – средний рост 180-200см. Очень темная, почти черная кожа.

Негроидная раса.

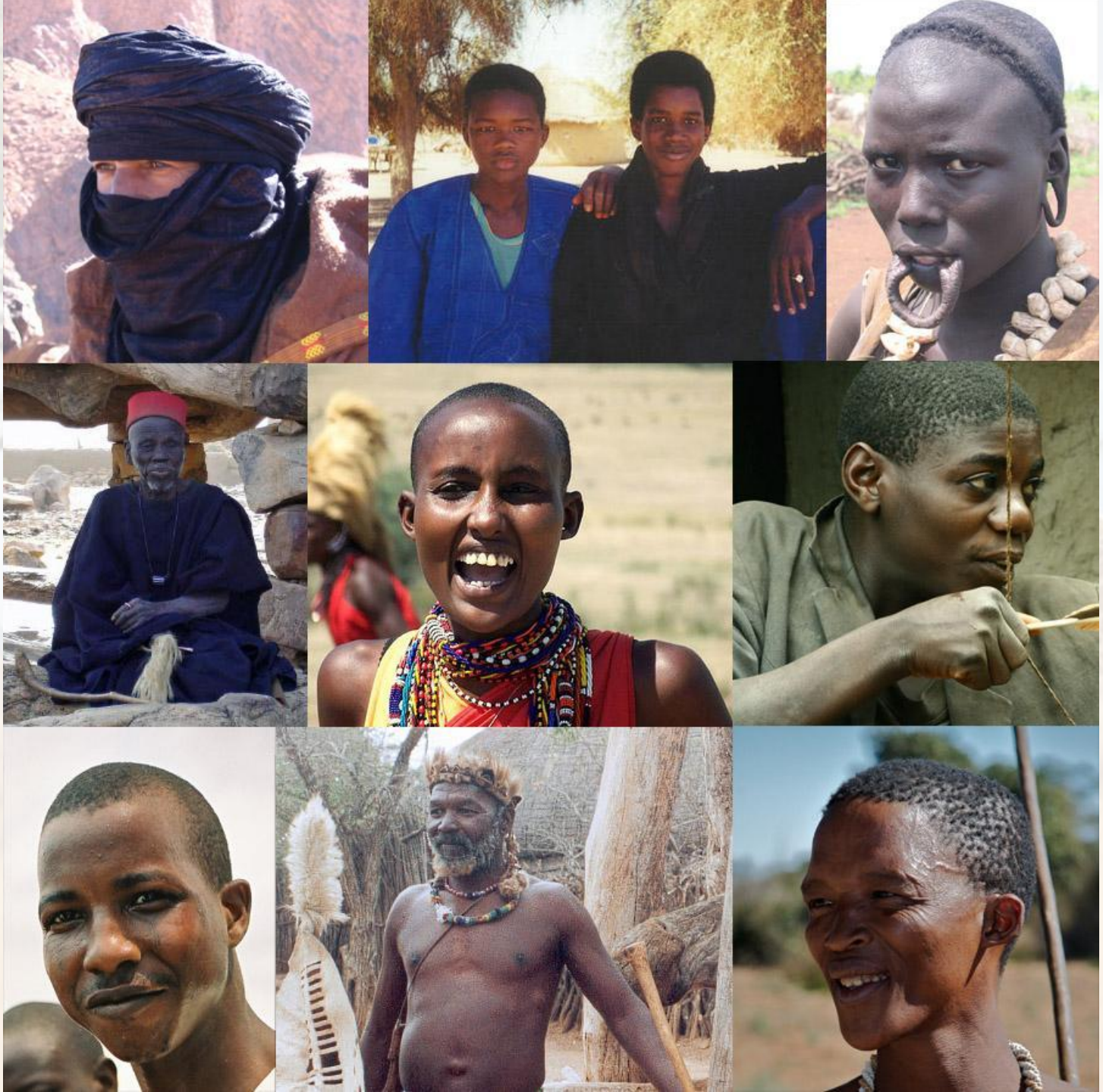

- В пустынях – бушмены, готтентоты, туареги.
- Желтовато-коричневый цвет кожи, широкое плоское лицо, что придает им сходство с монголоидами.
- Низкорослы.

Туареги

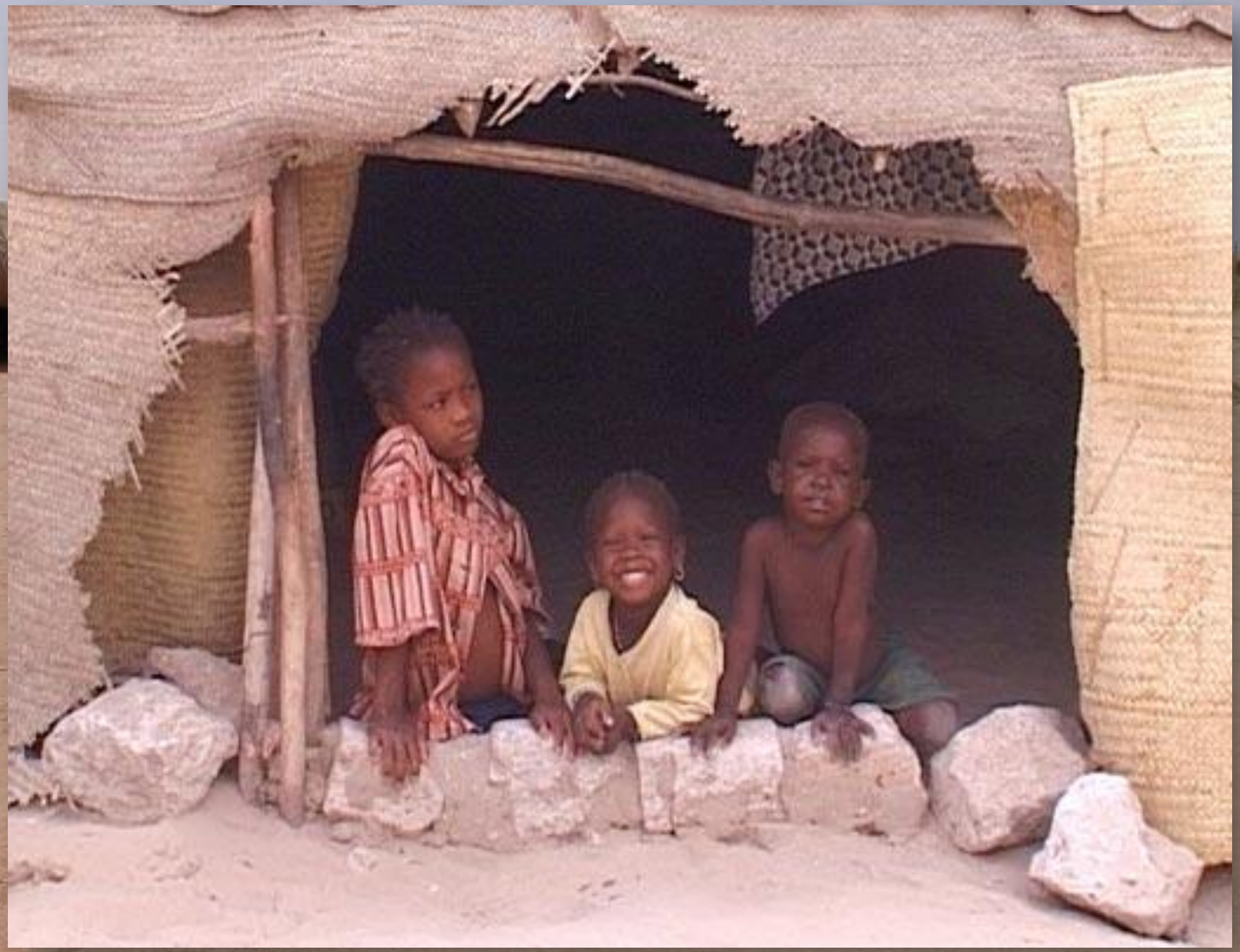

Негроидная раса.

- Народы экваториальных лесов – пигмеи.
- Малорослые, коренастые. Цвет кожи у них менее темный, чем у многих других негроидов, губы тонкие, нос широкий.

ПИГМЕИ

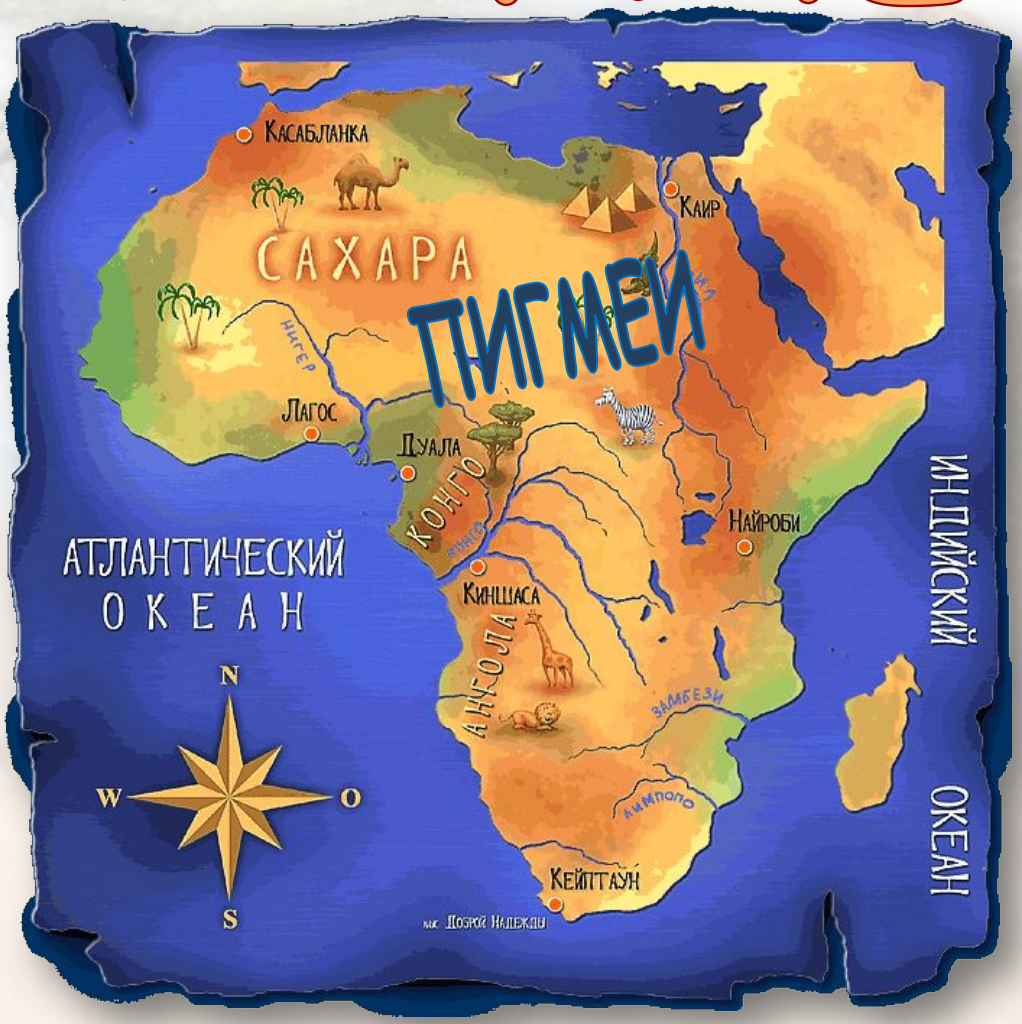

АФРИКА

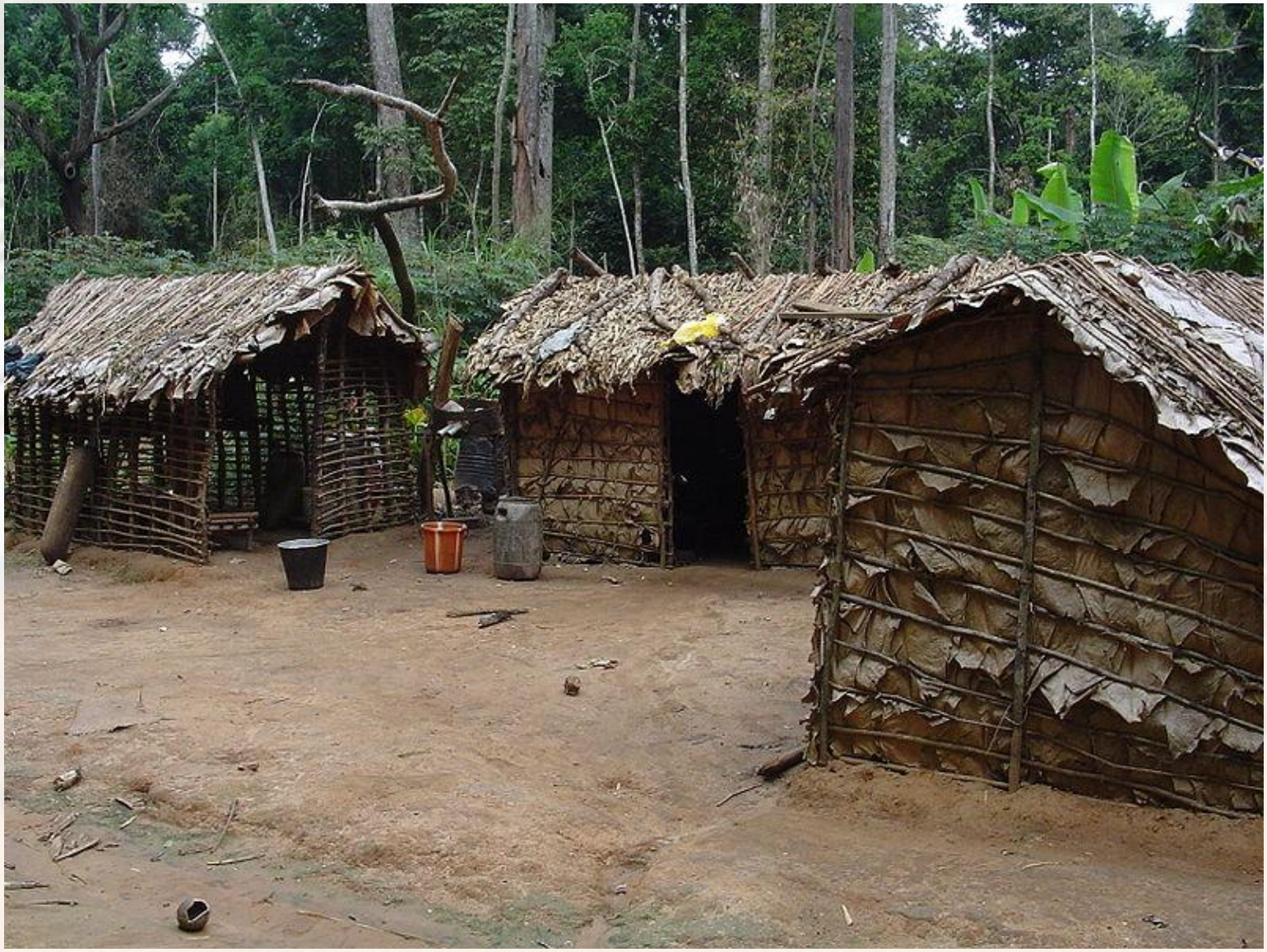

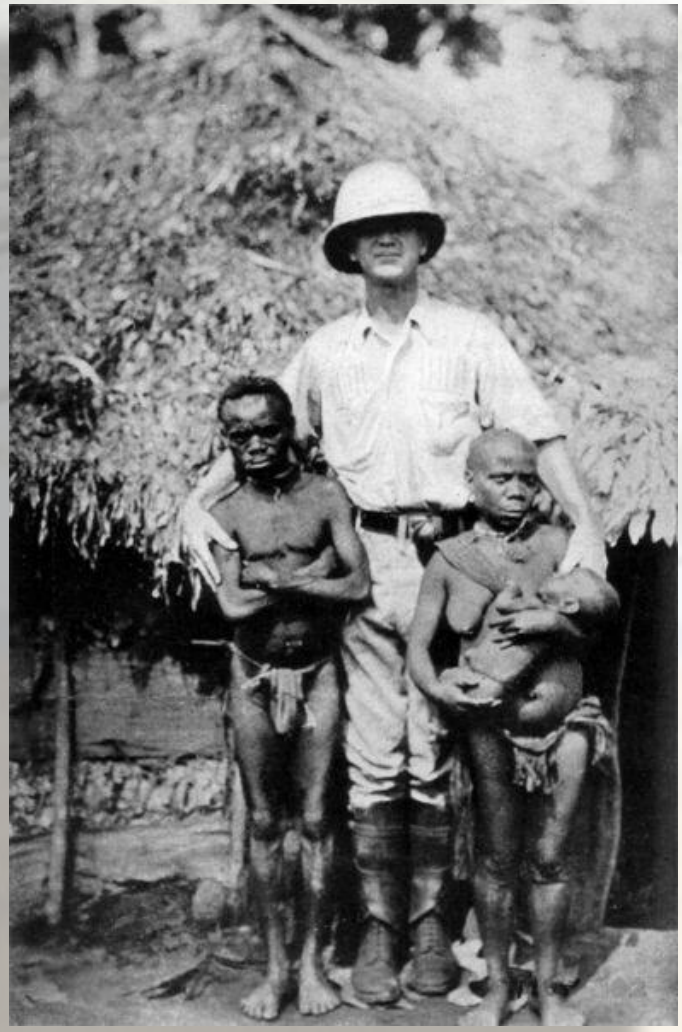

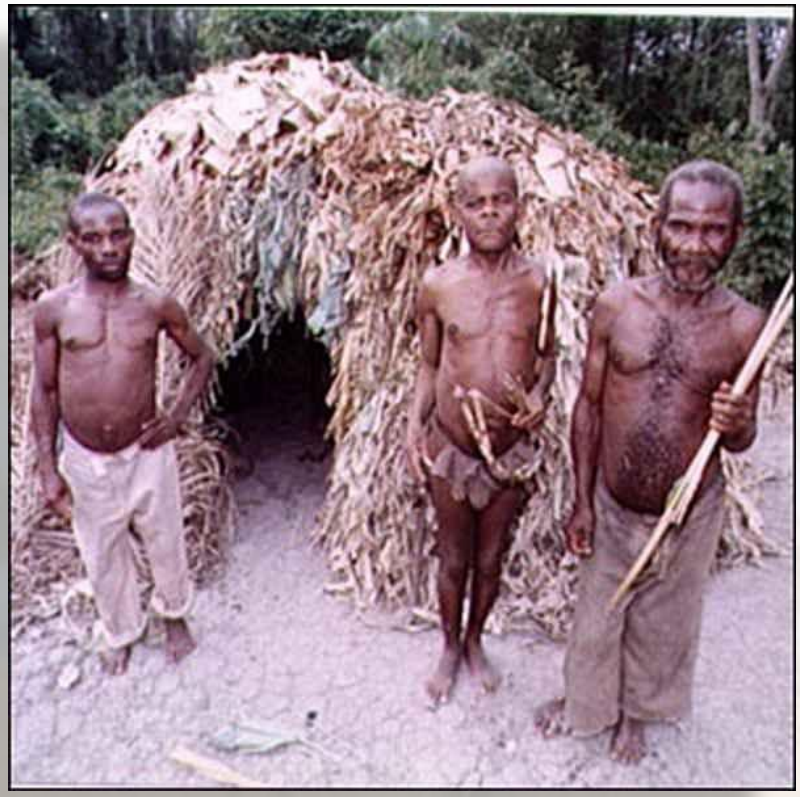

РОСТ -140 см.

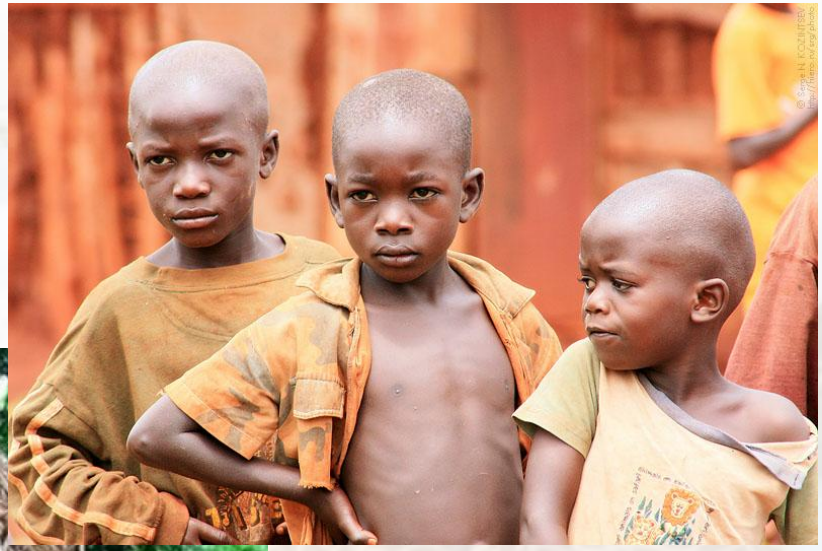

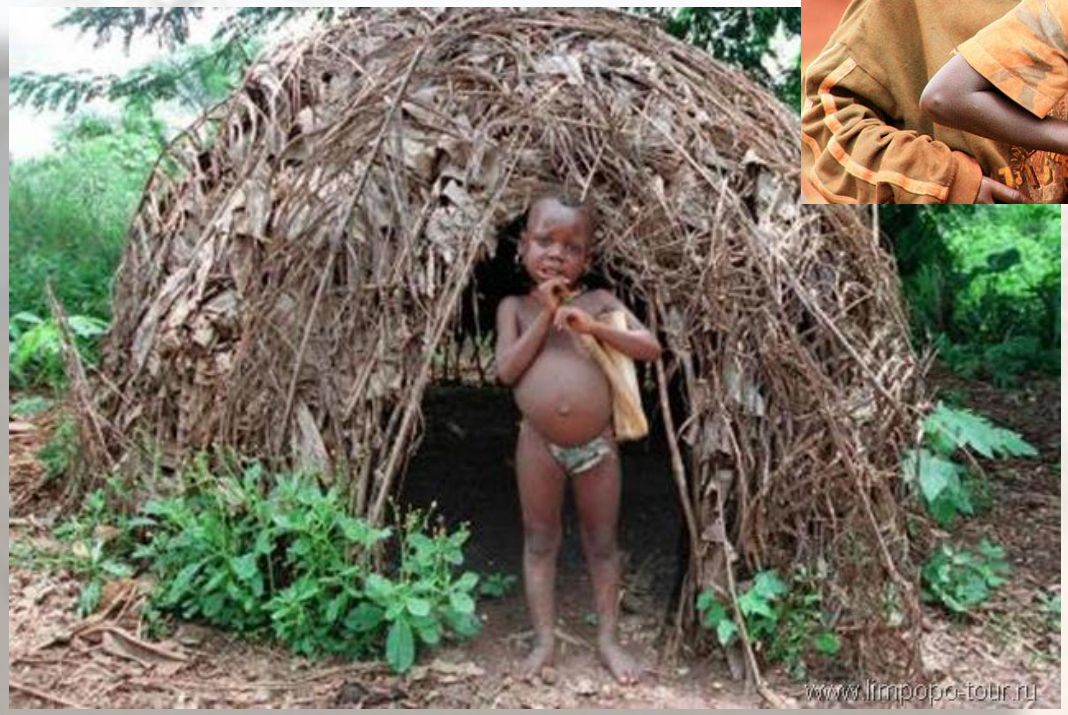
www.limpopo-tour.ru

Монголоидная раса.

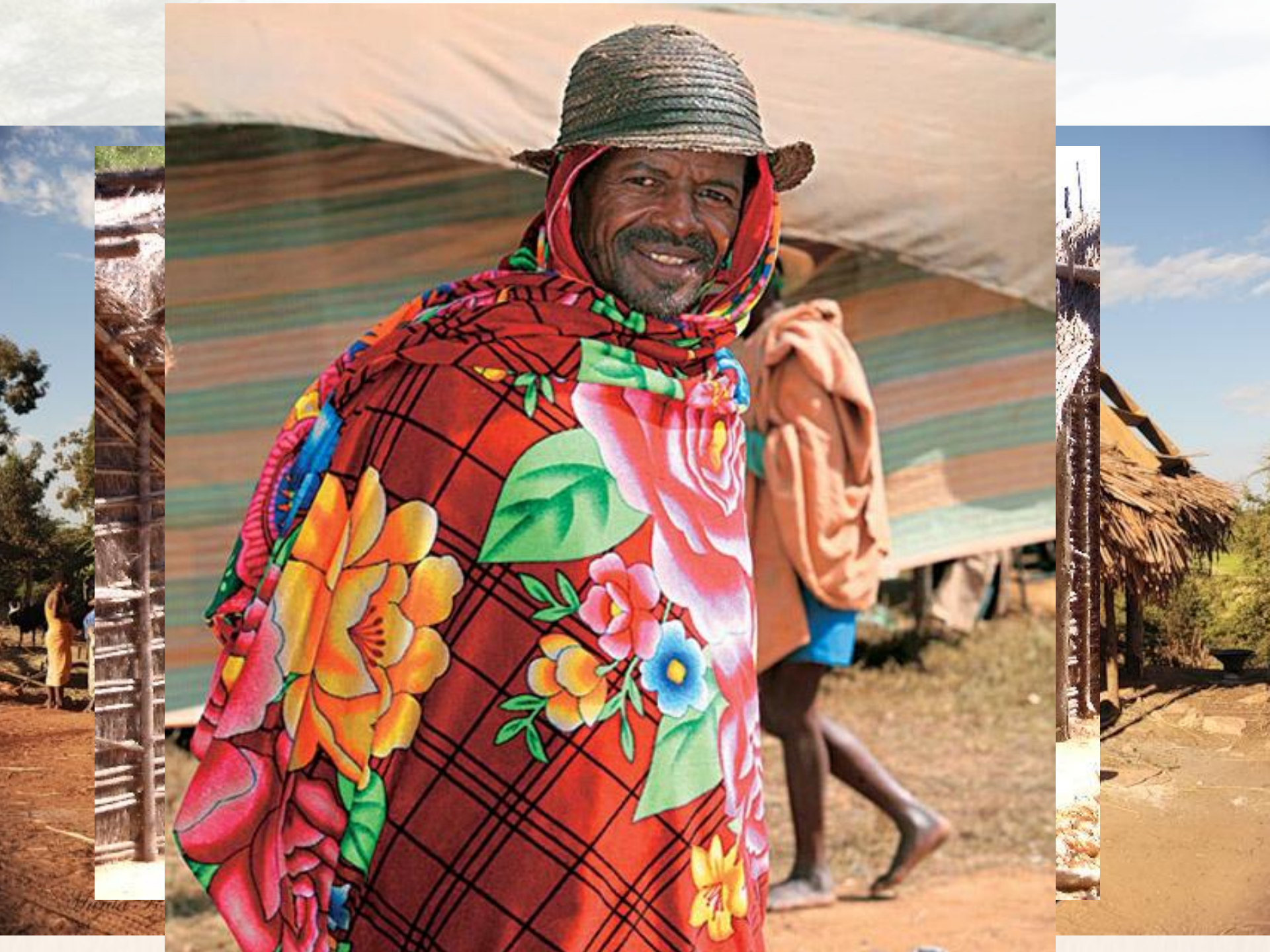

- Мадагаскар.
- Малагасийцы

.

Народы – фон, дагомей, барба, сомба, йоруба, буса.

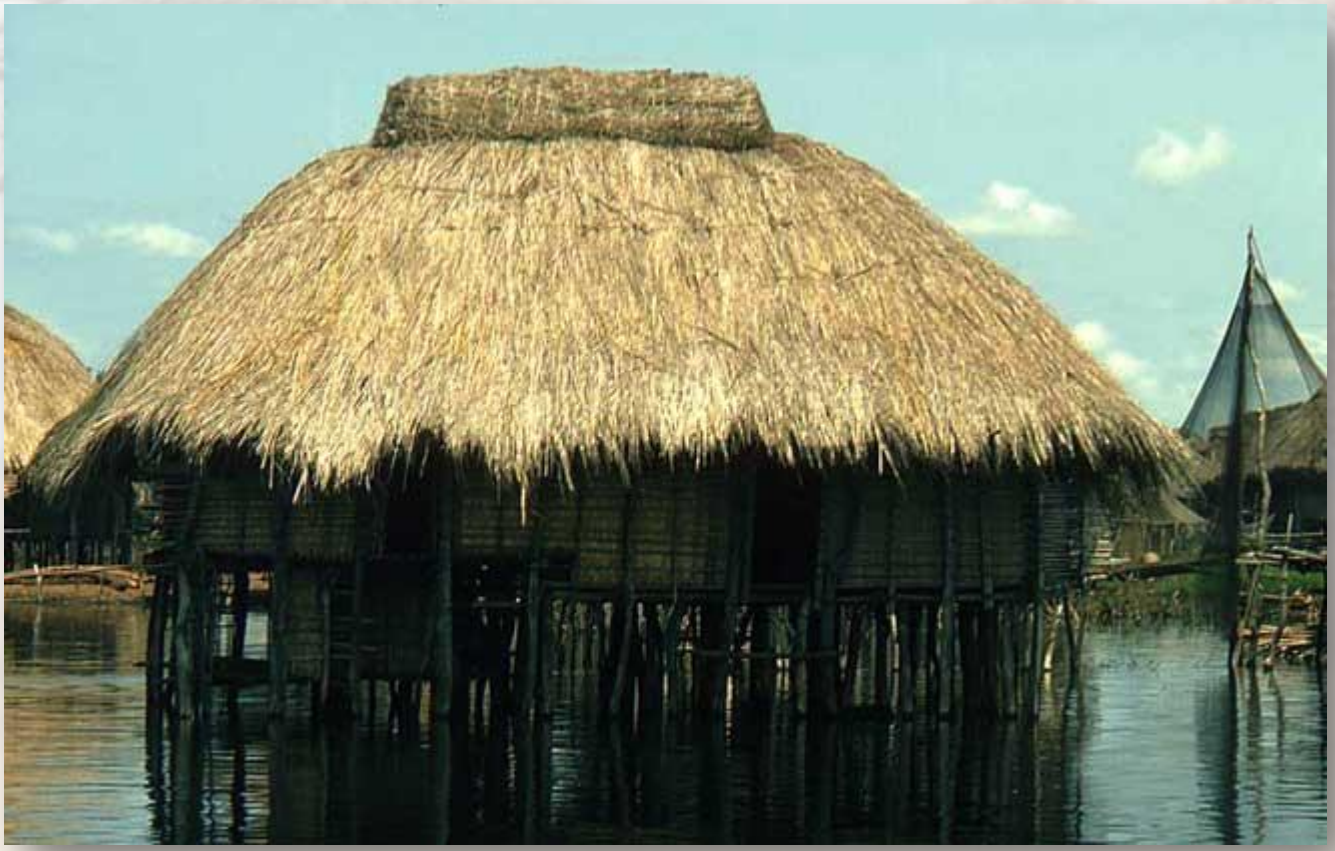

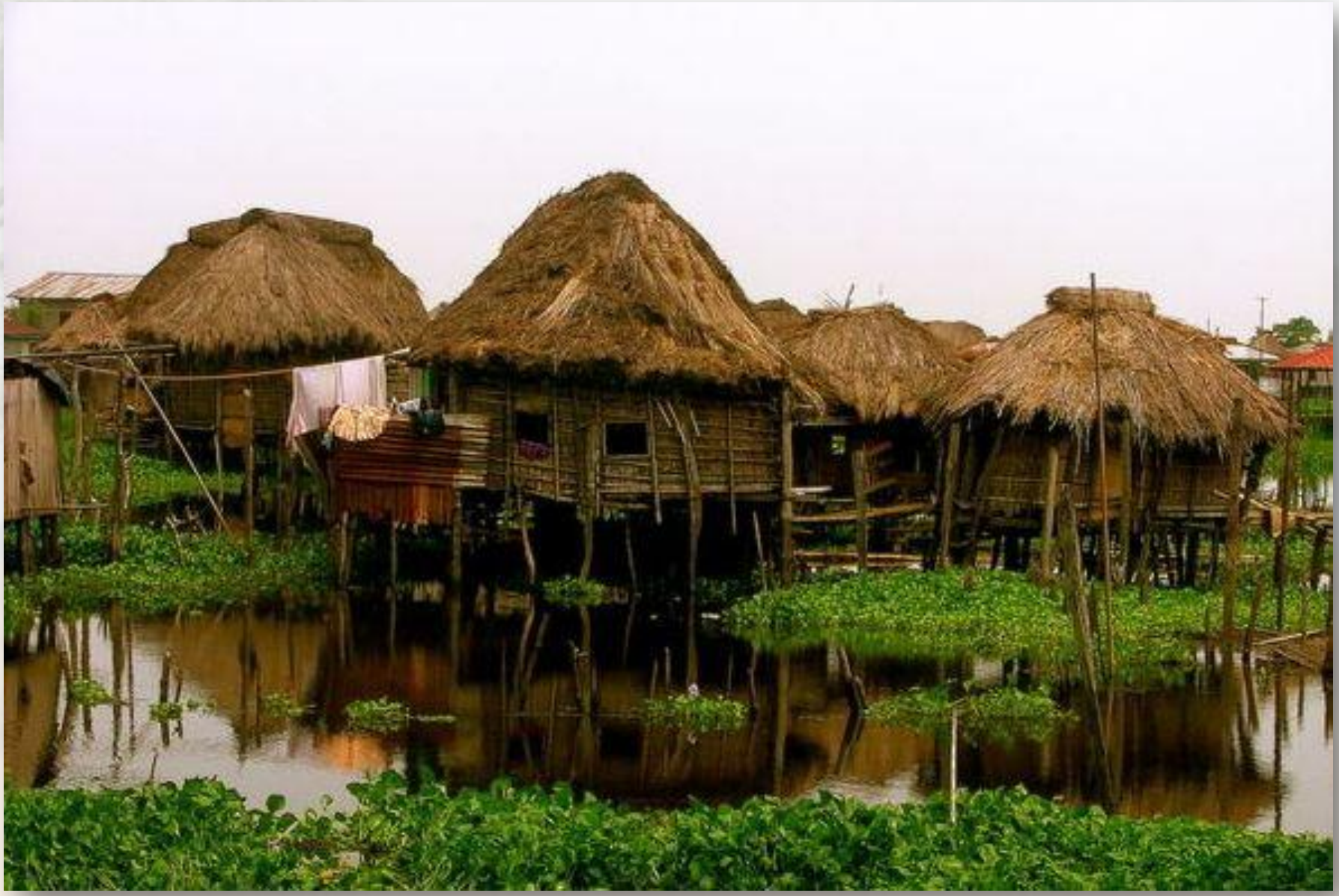

Хижина жителей саванны.

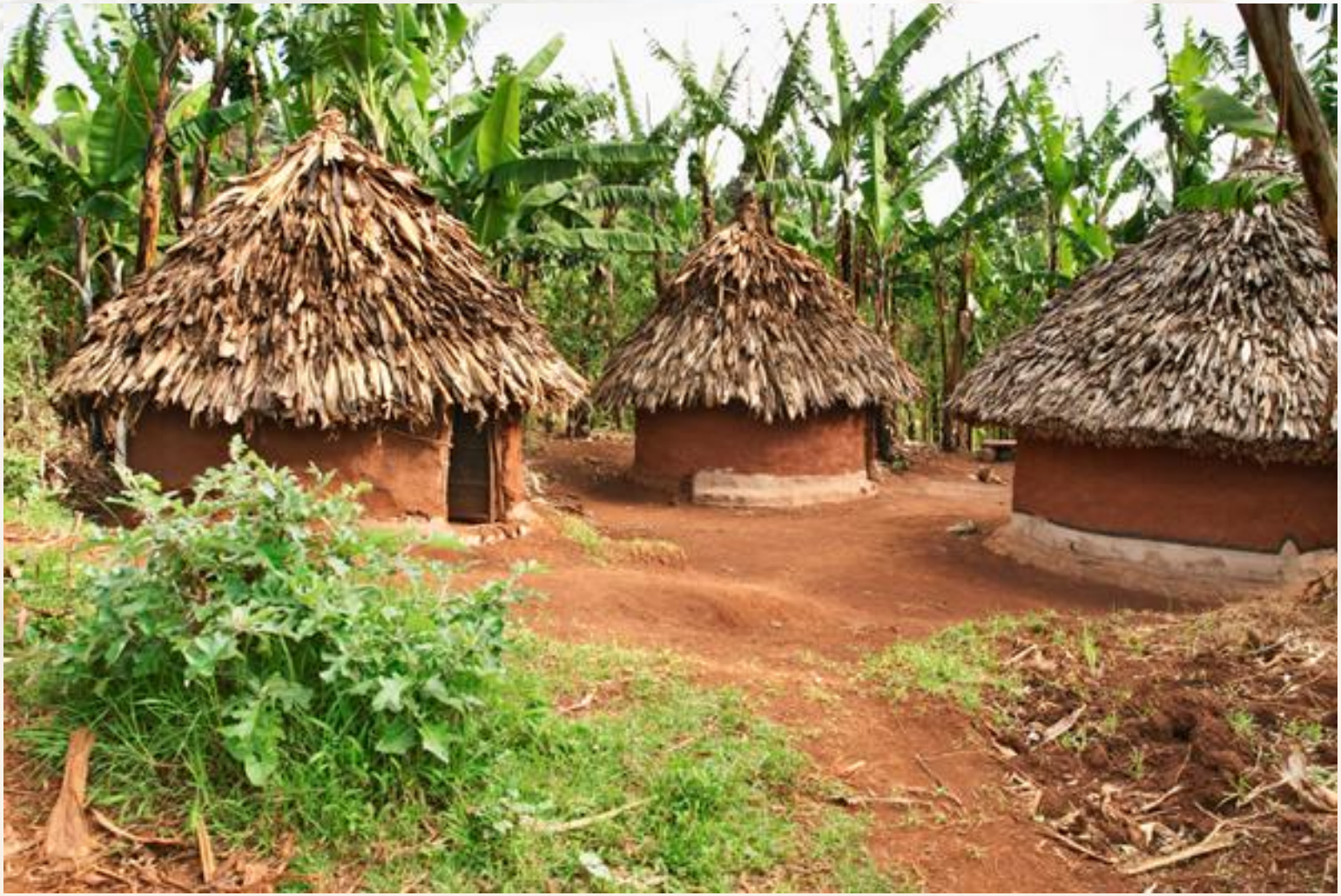

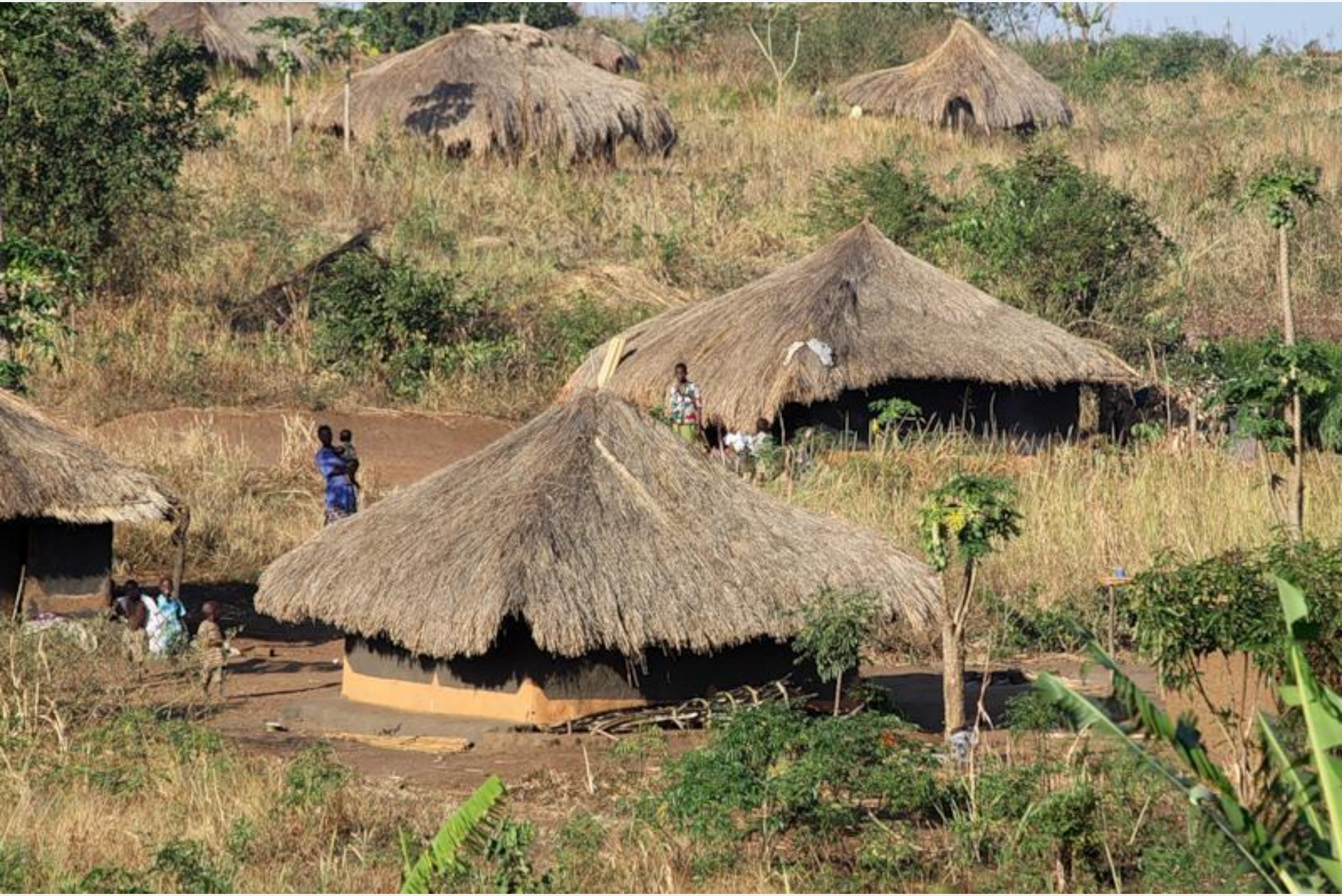

Политическая карта Африки.
стр.121 рис.49

1. Отметьте на карте самые большие по площади страны Африки.

Судан, Алжир, Конго, Ливия

2.

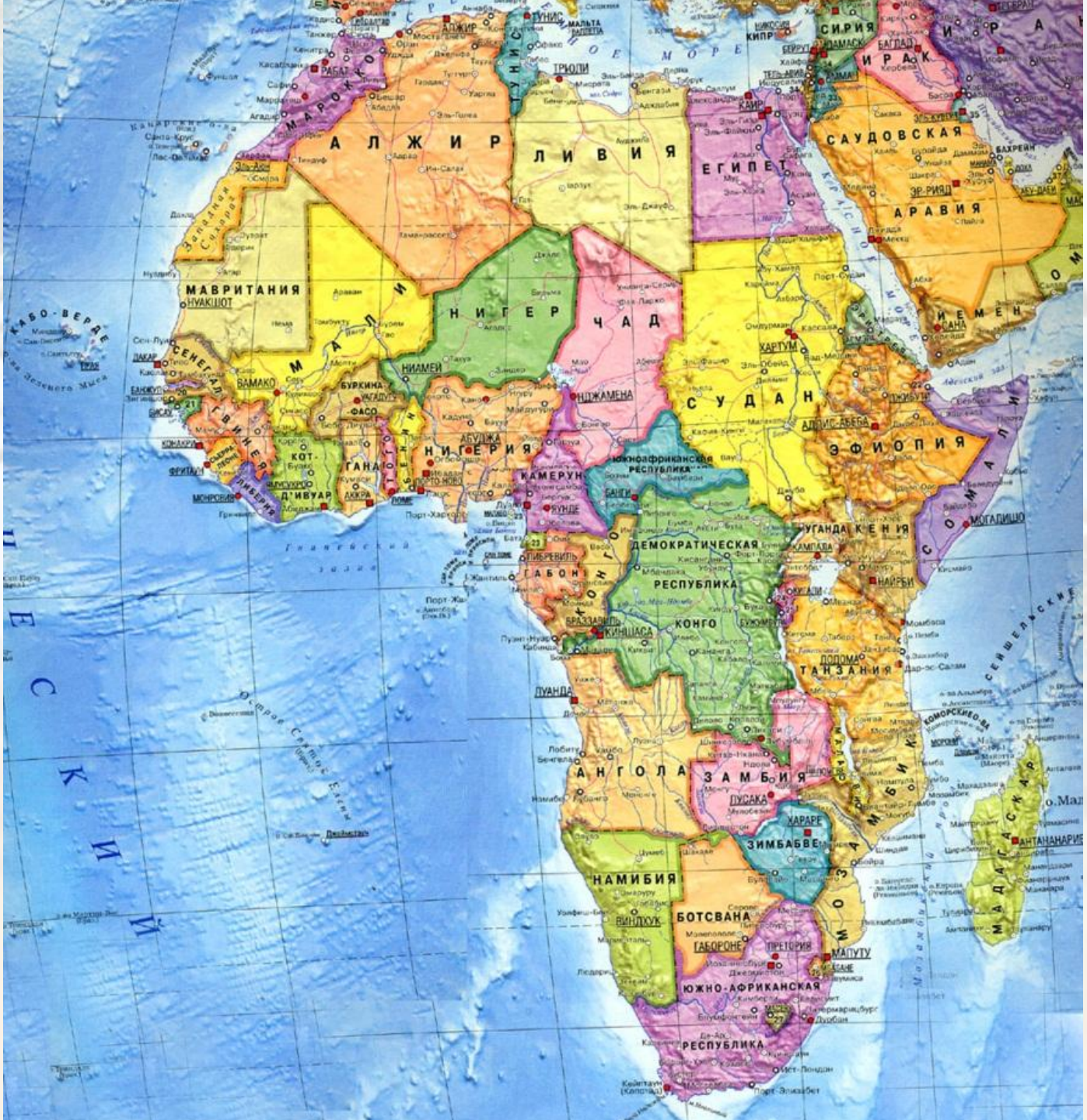

Отметьте на карте самые маленькие по площади страны Африки.

АЛЖИР
ЛИВИЯ
ЕГИПЕТ
САУДОВСКАЯ
АРАВИЯ
МАВРИТАНИЯ
НИГЕР
ЧАД
СУДАН
ЭФИОПИЯ
ИЕМЕН
НИГЕРИЯ
КАМЕРУН
ГАНА
ДЕМОКРАТИЧЕСКАЯ
РЕСПУБЛИКА
КОНГО
ГАБОН
АНГОЛА
ЗАМБИЯ
ЗИМБАБВЕ
НАМИБИЯ
БОТСВАНА
ЮЖНО-АФРИКАНСКАЯ
РЕСПУБЛИКА
ТАНЗАНИЯ
КЕНИЯ
УГАНДА
МАДАГАСКАР
ИРАК
СИРИЯ
ТУНИС
МАРОККО
МАЛИ
БУРКИНА-ФАСО
ГВИНЕЯ
ЛИБЕРИЯ
КОТ-Д'ИВУАР
ЮЖНоафриканская РЕСПУБЛИКА
КАБО-ВЕРДЕ
СЕНЕГАЛ
ДАКАР
БАМАКО
НИАМЕЙ
НДЖАМЕНА
ХАРТУМ
АДДИС-АБЕБА
МОГАДИШО
НАЙРОБИ
ЛУАНДА
ВИНДХУК
ГАБОРОНЕ
ПРЕТОРИЯ
МАПУТУ
ХАРАРЕ
ЛУСАКА
БРАЗЗАВИЛЬ
КИНШАСА
ТРЮЛИ
КАИР
ТЕЛЬ-АВИВ
БАГДАД
ДАМАСК
БЕРУТ
НИКОСИЯ
КИПР
МАЛЬТА
ВАЛЛЕТТА
ТУНИС
АЛЖИР
РАБАТ
ЭР-РИЯД
МАНАМА
БАХРЕЙН
АБУ-ДАБИ
ДОХА
САНА
ДОДОМА
МОРОНИ
КОМОРСКИЕ О-ВА
СЕЙШЕЛЬСКИ
Западная Сахара
Канарские о-ва
Гвинейский залив
Красное море
Аравийское море
Индийский океан
Мозамбикский пролив

- Алжир
- Ливия
- Египет
- Нигер
- Чад
- Судан
- Эфиопия
- Сомали
- Нигерия
- Д.р. Конго
- Кения
- Ангола
- Танзания
- Замбия
- Мозамбик
- Намибия
- ЮАР
- Мадагаскар