Многоугольники

Логинова Ирина Викторовна,
«Школа развития способностей «Крошка Енот»,
преподаватель «Логики» и «Наглядной геометрии»

Содержание:

1. Добро пожаловать в королевство Многоугольников!
   - треугольники
   - четырехугольники
   - пятиугольники
   - шестиугольники
   - семиугольники
   - восьмиугольники
2. Задание №1
3. Задание №2
4. Задание №3
5. Задание №4
6. Задание №5
7. Задание №6
8. Задание №7
9. Задание №8
10. Задание №9
    - ответы к заданию №9
11. Задание №10
    - ответы к заданию №10
12. Задание №11
    - ответы к заданию №11
13. Литература. Оборудование для конструирования.

Добро пожаловать в королевство Многоугольников!

Однажды в королевство Многоугольников постучались:

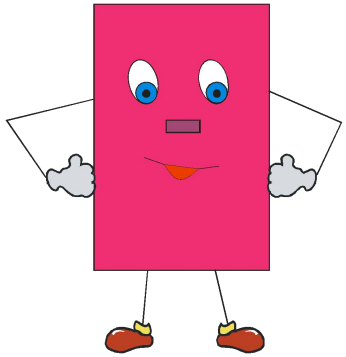

прямоугольник

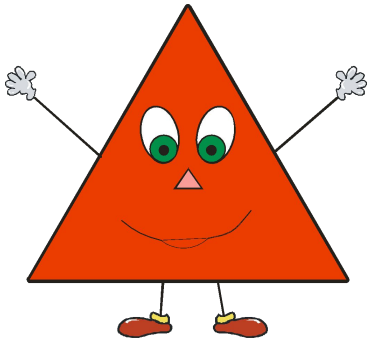

треугольник

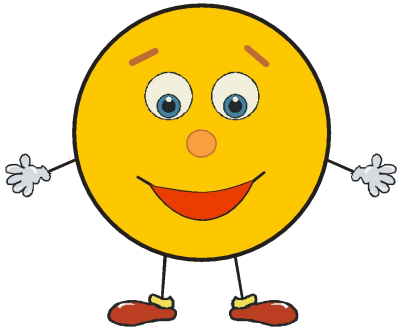

круг

Кого из них не пропустили в королевство? Почему? Сформулируйте определение многоугольника.

HOME

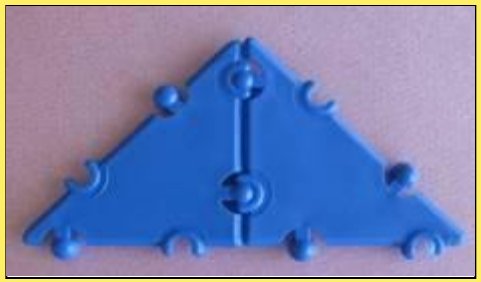

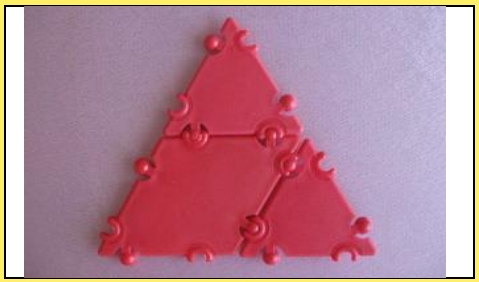

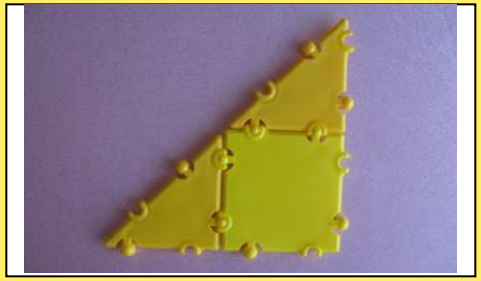

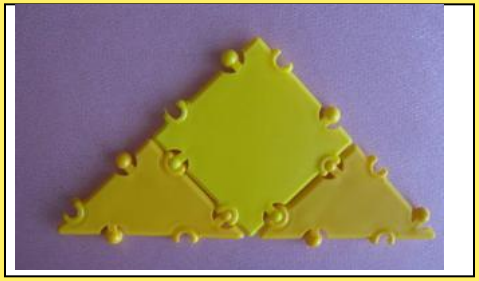

Вспомните, как зовут жителей Королевства многоугольников? Кто живет в этом доме? Соберите их из ТИКО-деталей.

Треугольники

HOME

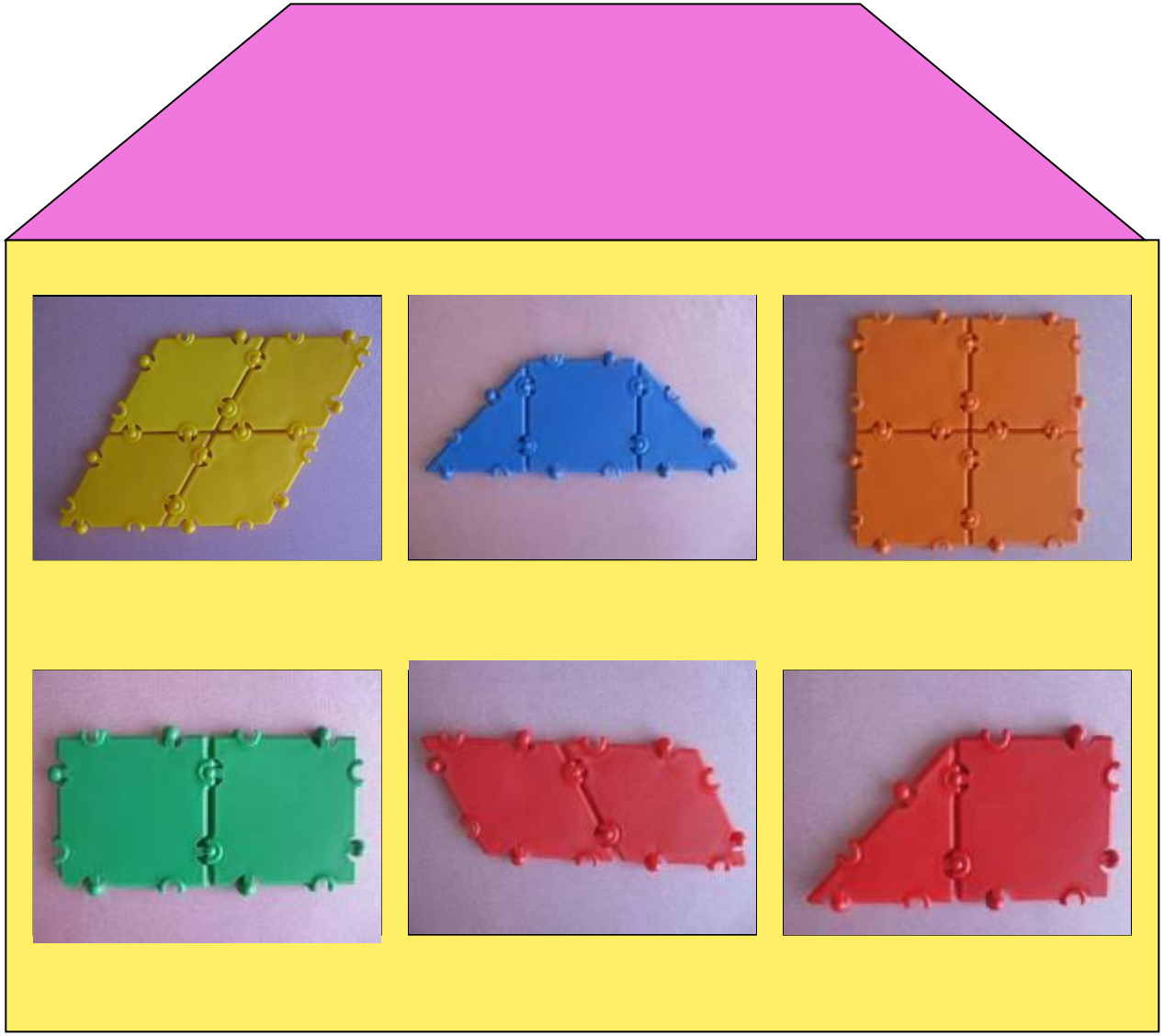

Кто живет в этом доме? Соберите их из ТИКО-деталей.

Четырехугольники

HOME

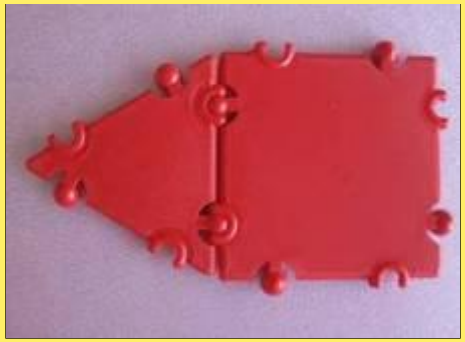

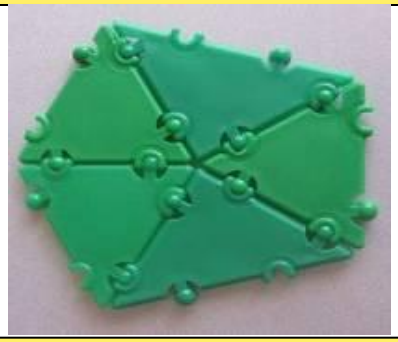

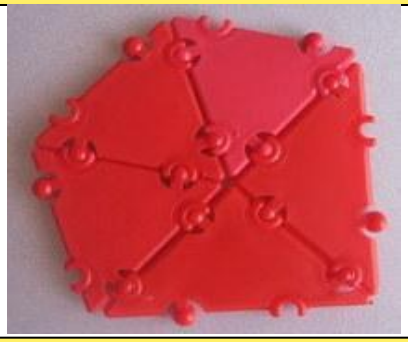

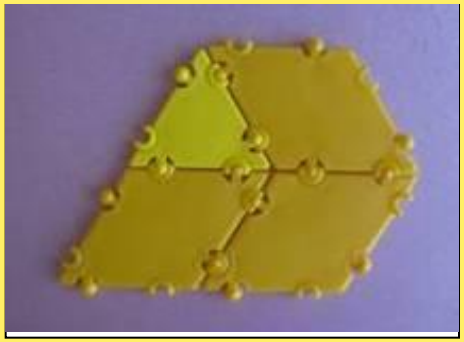

Кто живет в этом доме? Соберите их из ТИКО-деталей.

Пятиугольники

HOME

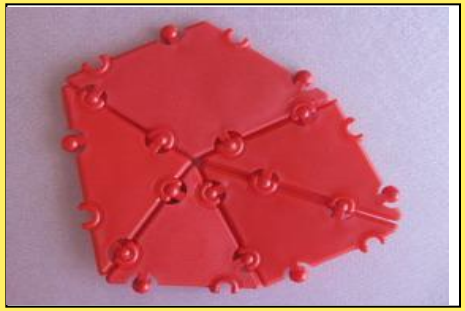

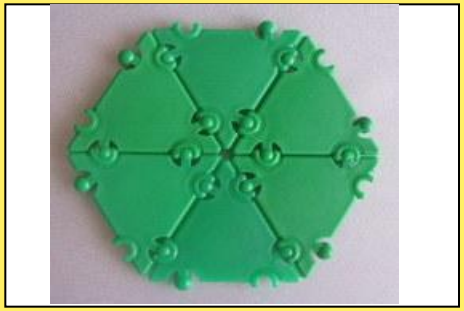

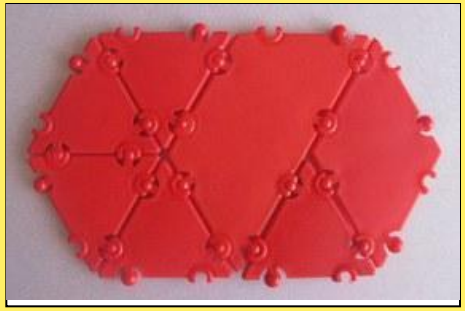

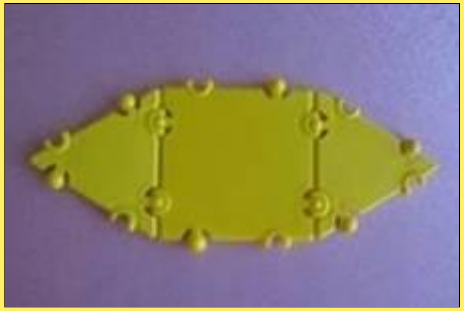

Кто живет в этом доме? Соберите их из ТИКО-деталей.

Шестиугольники

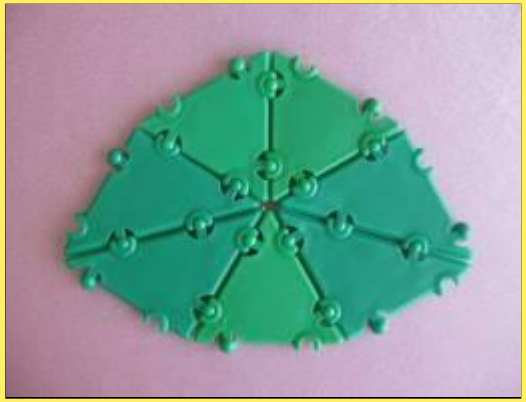

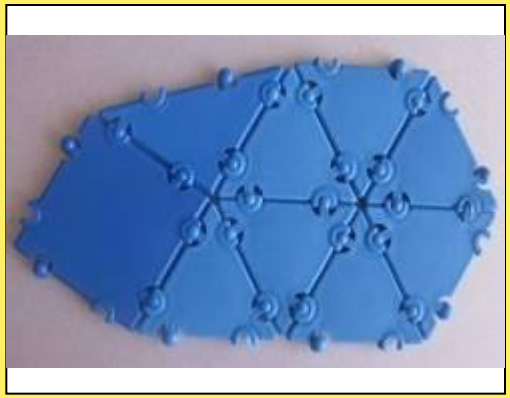

HOME

Кто живет в этом доме? Соберите их из ТИКО-деталей.

Семиугольники

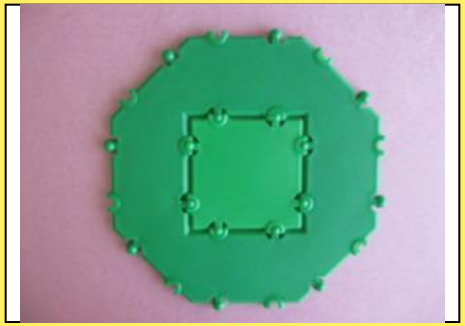

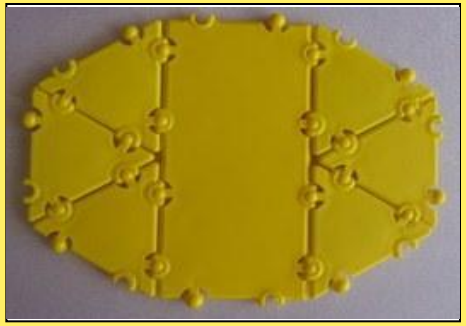

HOME

Кто живет в этом доме? Соберите их из ТИКО-деталей.

Восьмиугольники

HOME

Задание №1

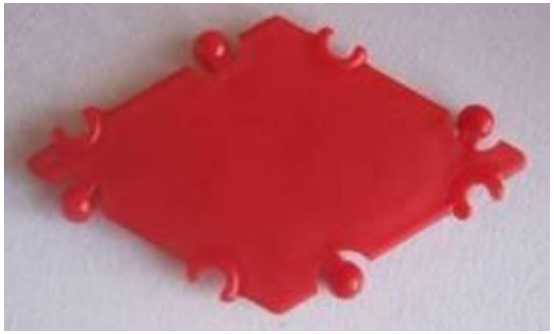

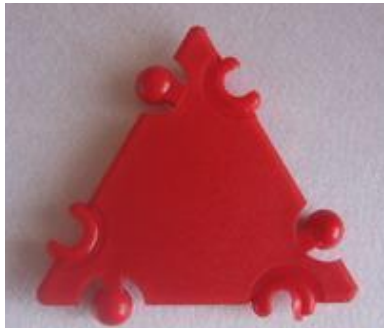

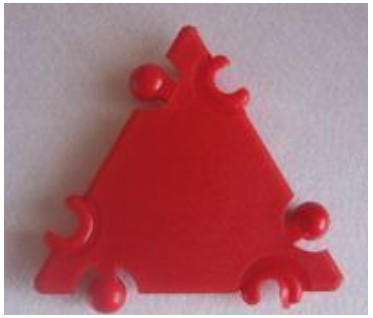

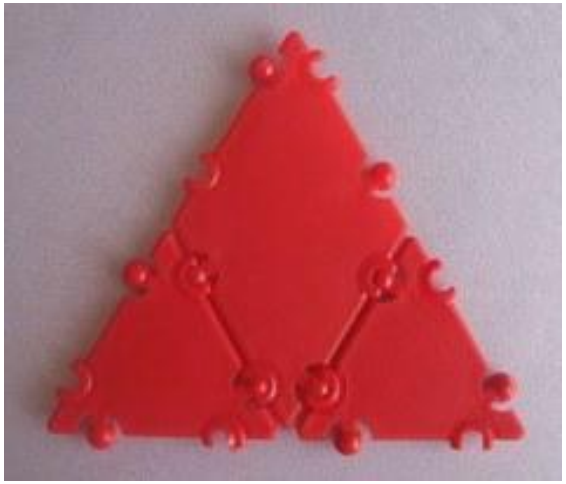

Найди детали и собери из них треугольник:

HOME

Задание №2

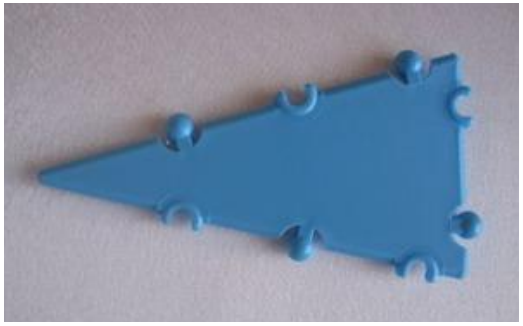

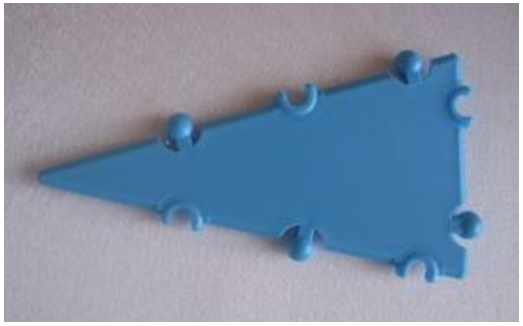

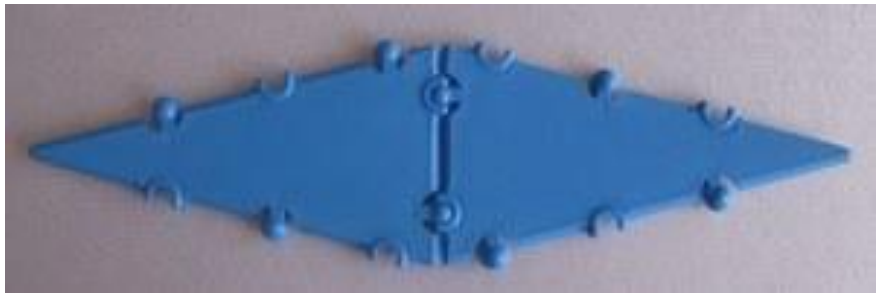

Найди детали и собери из них четырехугольник:

HOME

Задание №3

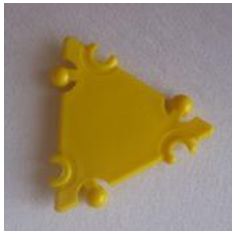

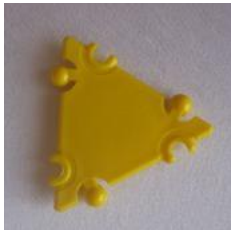

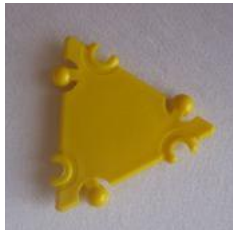

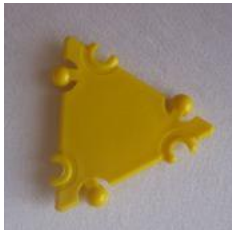

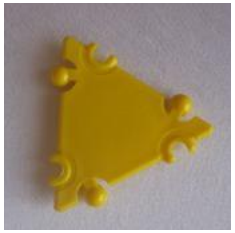

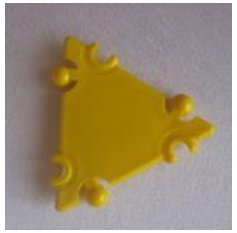

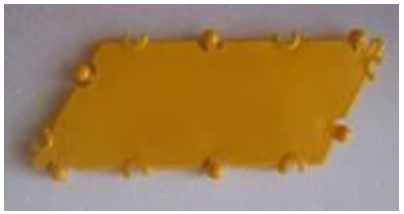

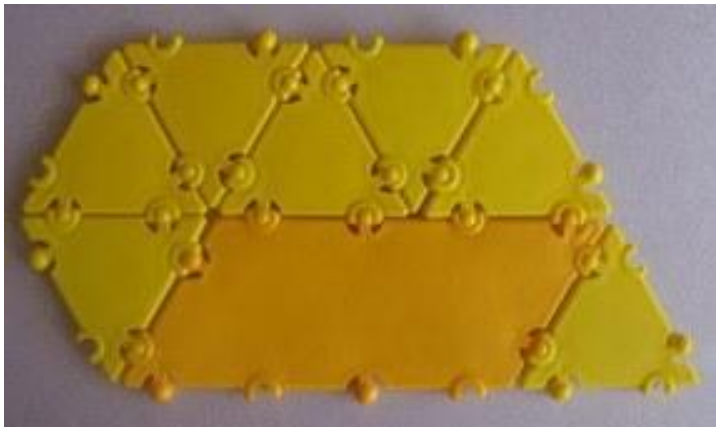

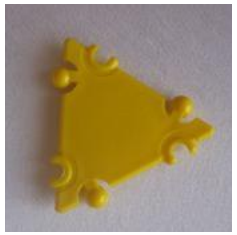

Найди детали и собери из них пятиугольник:

Задание №4

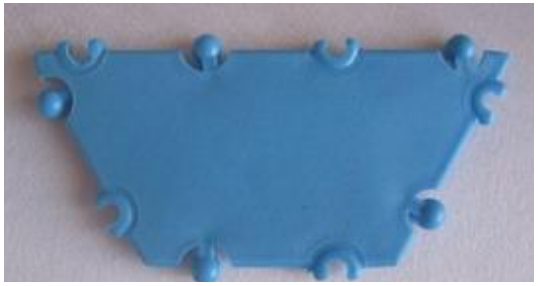

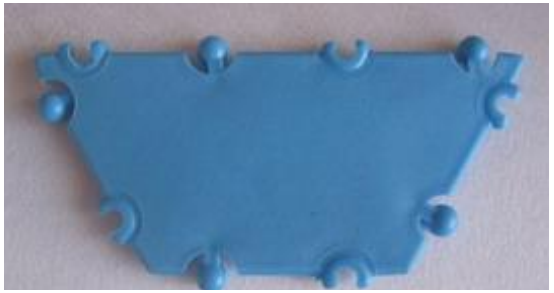

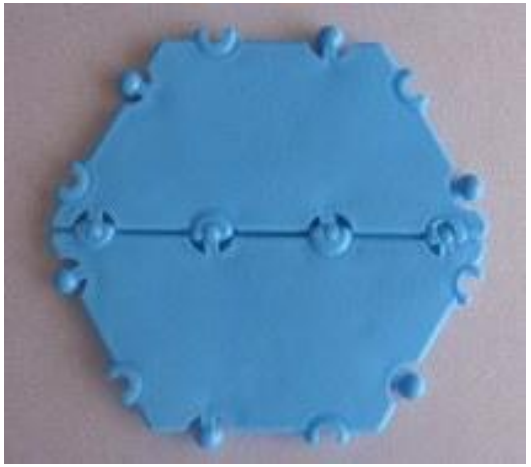

Найди детали и собери из них шестиугольник:

HOME

Задание №5

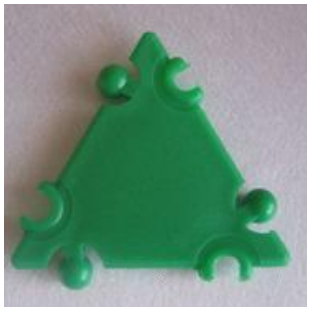

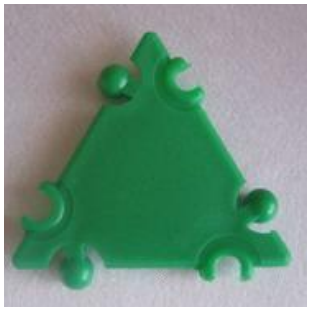

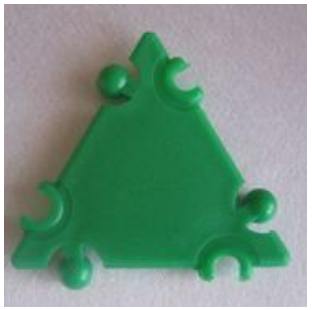

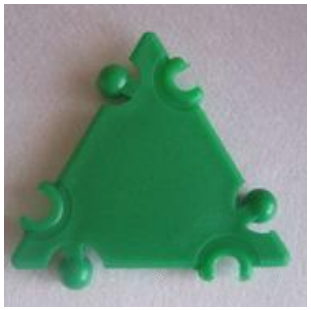

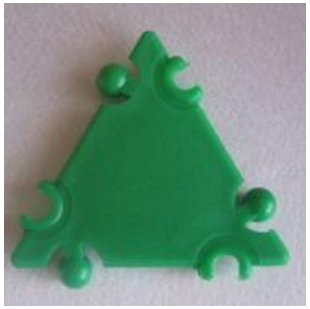

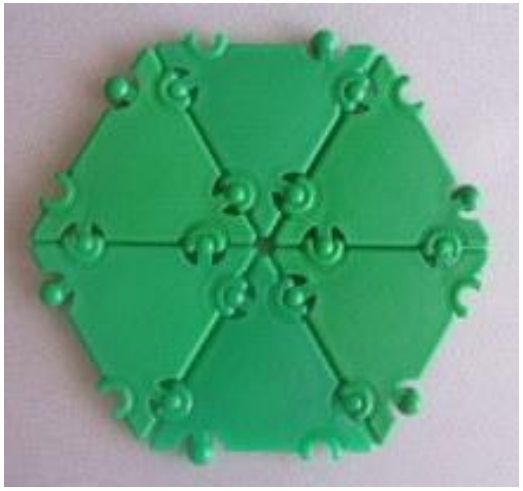

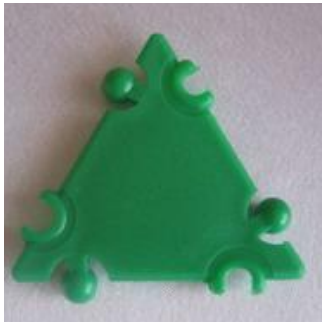

Найди детали и собери из них шестиугольник:

HOME

Задание №6

Какая фигура лишняя?

(нажми на фигуру)

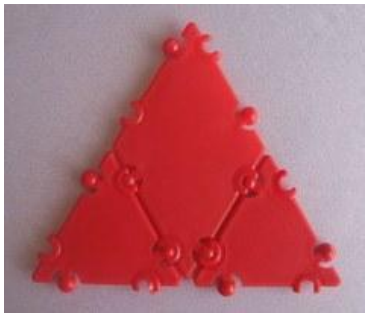

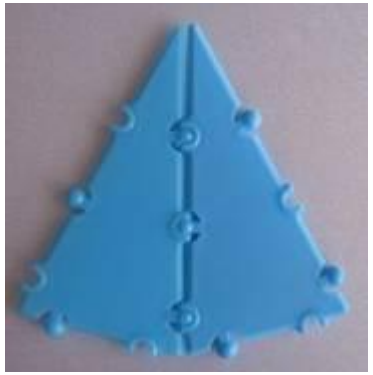

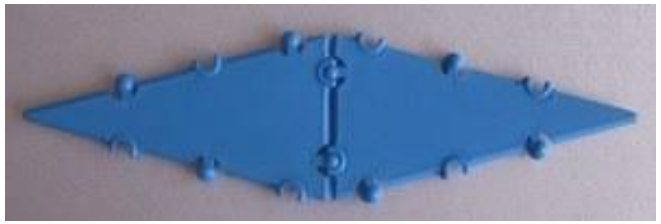

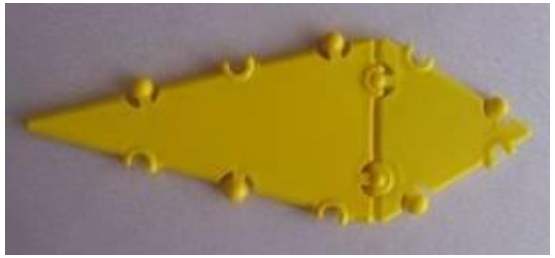

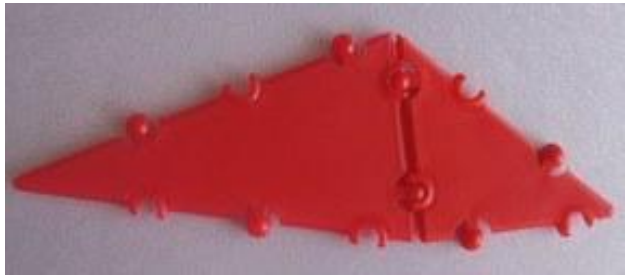

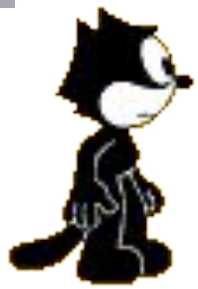

HOME

Проверь себя!

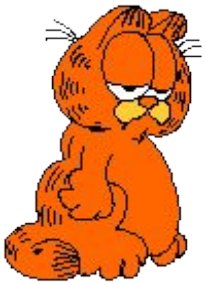

Ты неверно ответил на вопрос.
Попробуешь еще раз?

ДА НЕТ

Проверь себя!

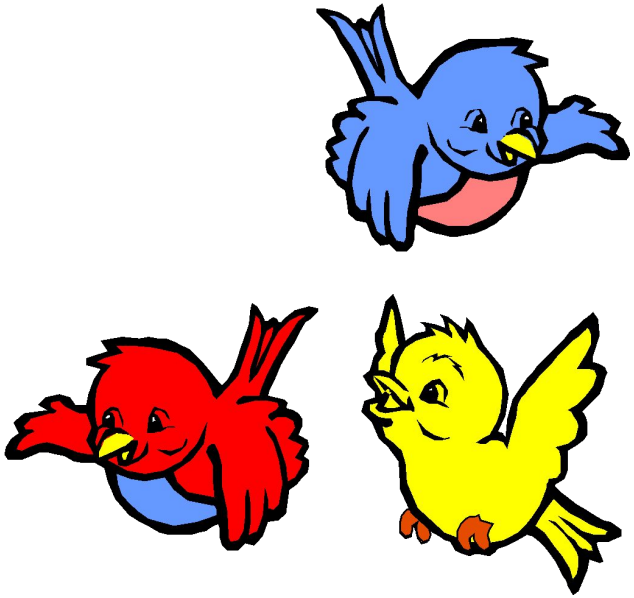

МОЛОДЕЦ!

Ты верно ответил!

Задание №7

Какая фигура лишняя?

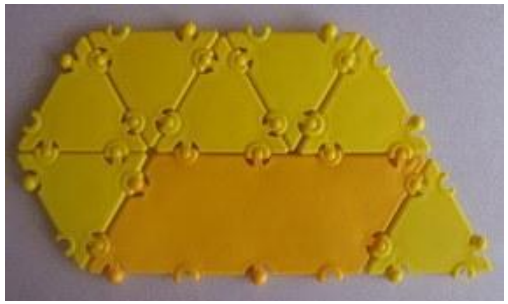

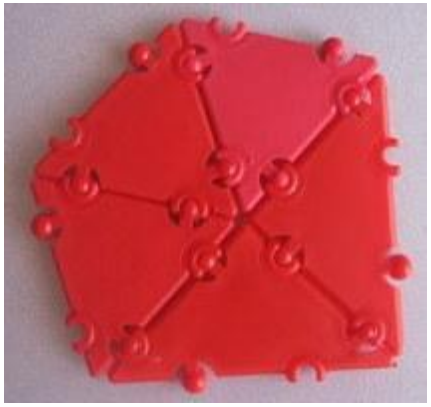

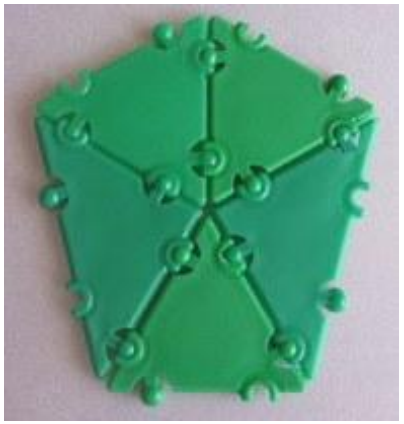

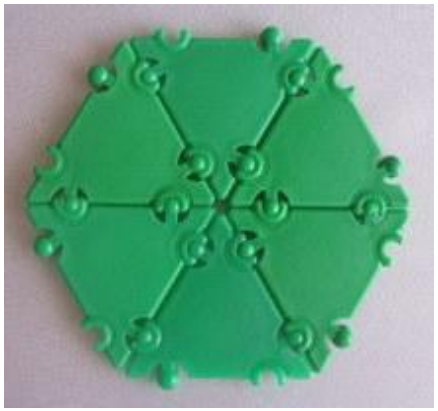

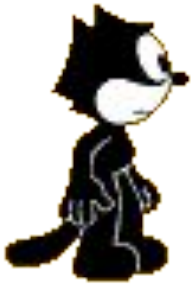

HOME

Проверь себя!

Ты неверно ответил на вопрос.
Попробуешь еще раз?

ДА НЕТ

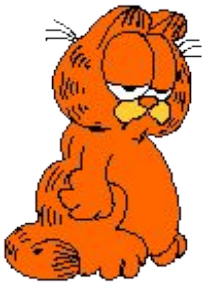

Проверь себя!

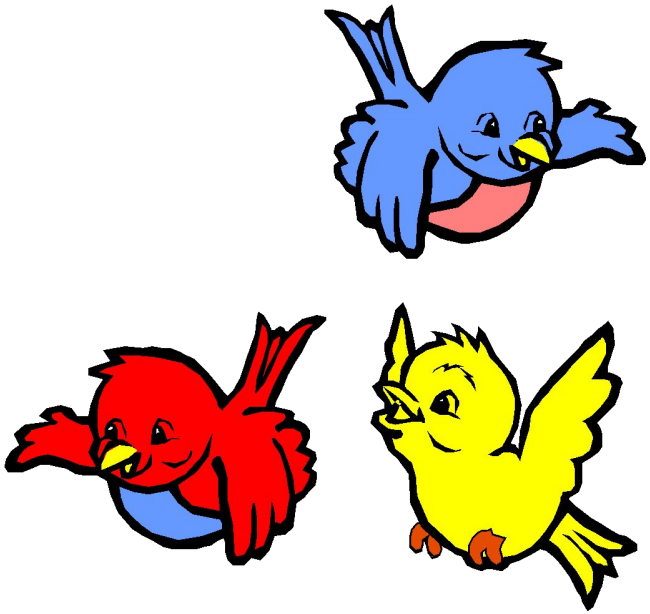

МОЛОДЕЦ!

Ты верно ответил!

Задание №8

Какая фигура лишняя?

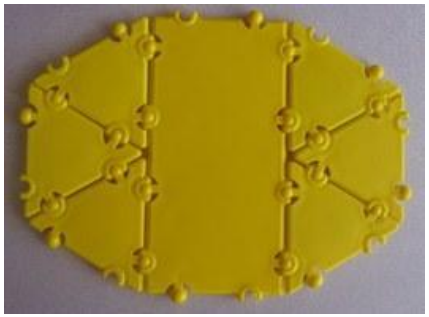

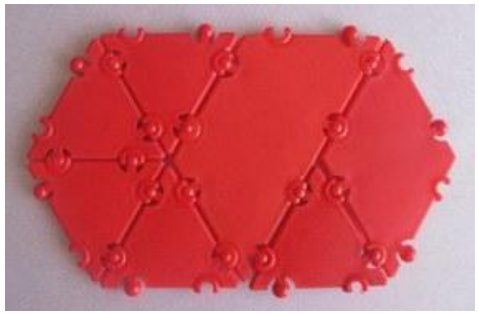

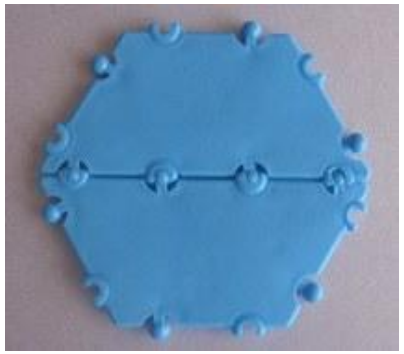

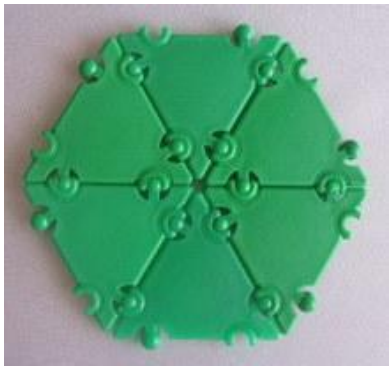

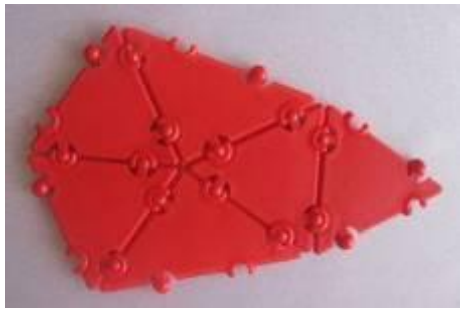

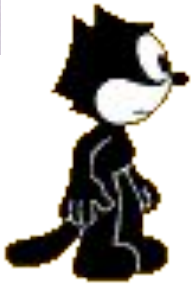

HOME

Проверь себя!

Ты неверно ответил на вопрос.
Попробуешь еще раз?

ДА НЕТ

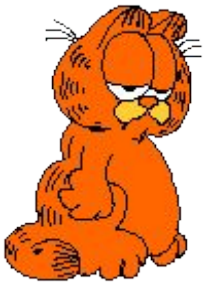

Проверь себя!

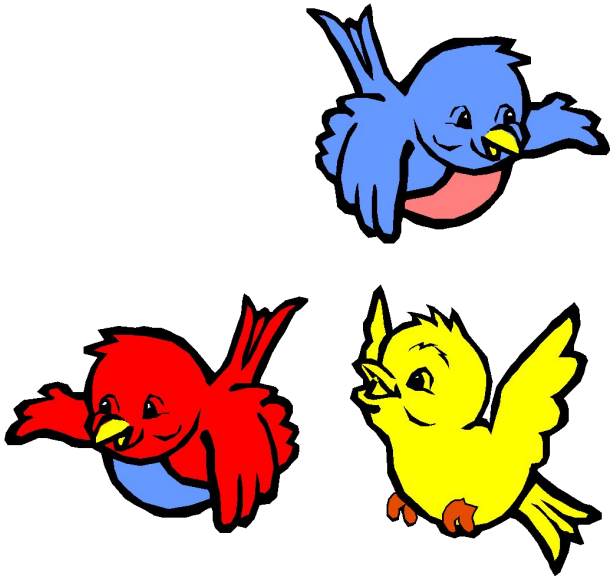

МОЛОДЕЦ!

Ты верно ответил!

Задание №9

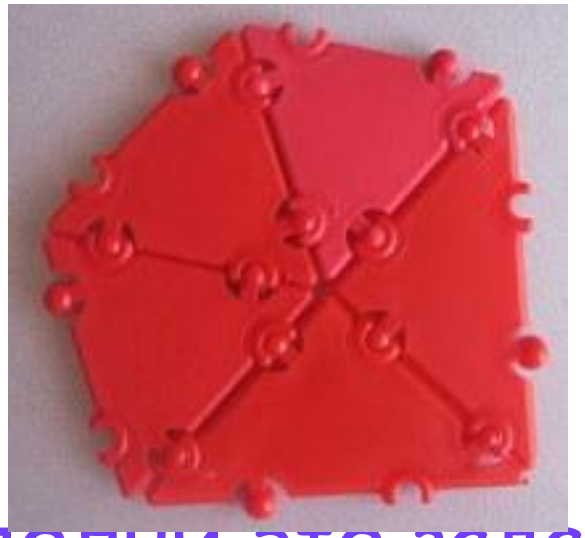

Измени цвет и форму фигуры, используя те же ТИКО-детали:

(придумай несколько вариантов выполнения данного задания)

Выполни это задание с помощью конструктора «ТИКО»

HOME

Ответы к заданию №9

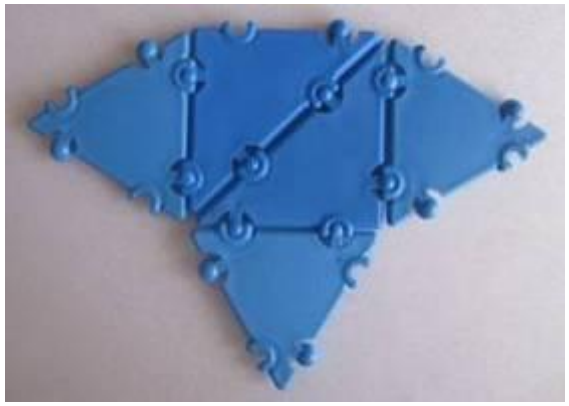

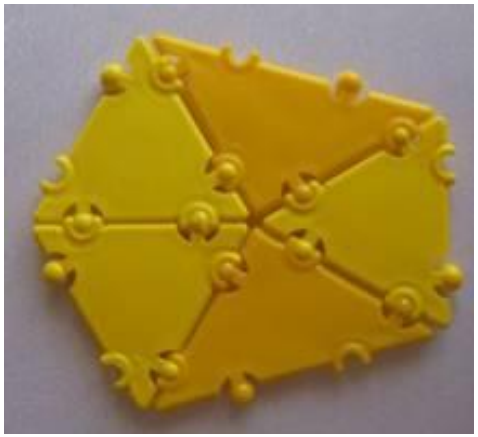

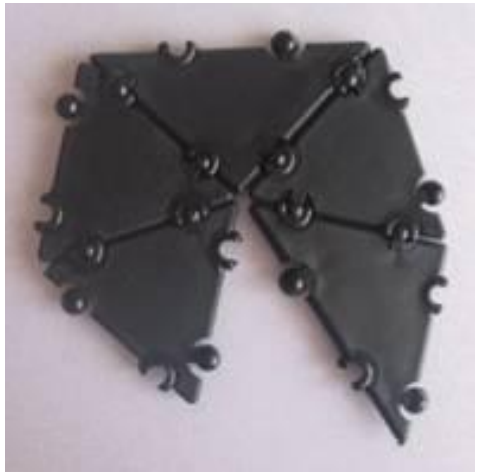

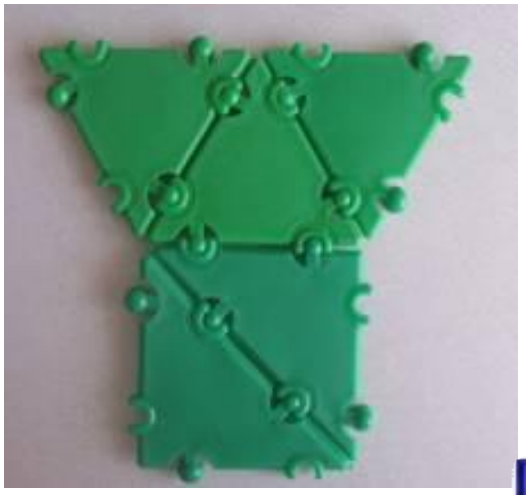

Для составления фигур берем ТИКО-детали синего, желтого, зеленого, белого или черного цветов:

HOME

Задание №10

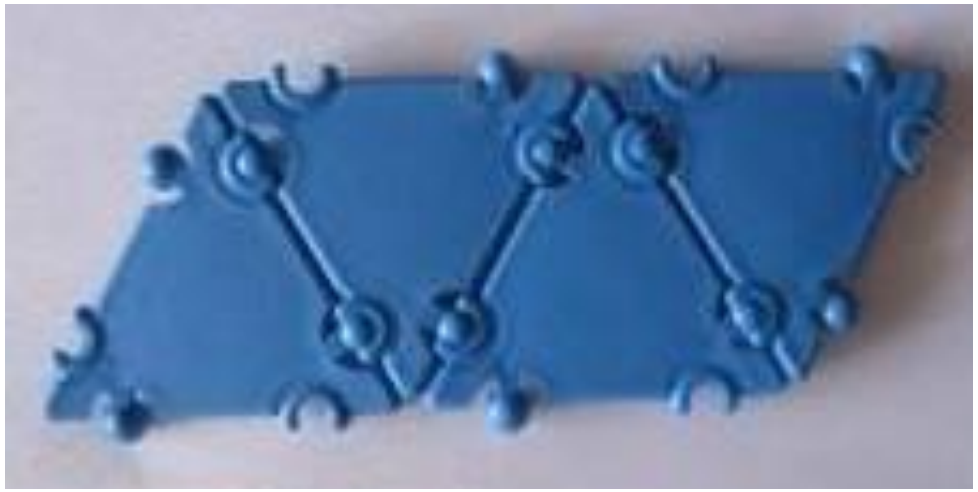

Измени форму и размер фигуры, используя те же ТИКО-детали :

(придумай несколько вариантов выполнения данного задания)

Выполни это задание с помощью конструктора «ТИКО» :

HOME

Ответы к заданию №10

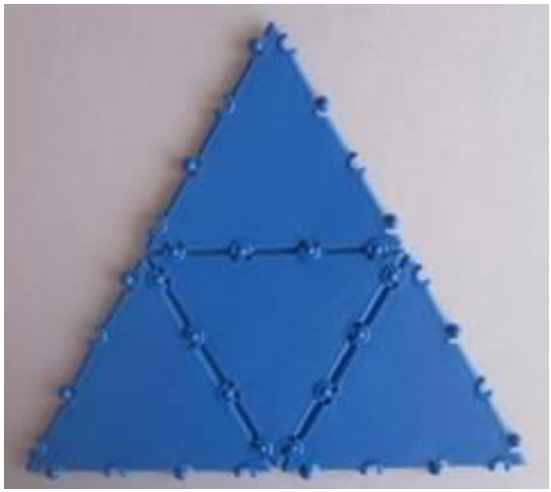

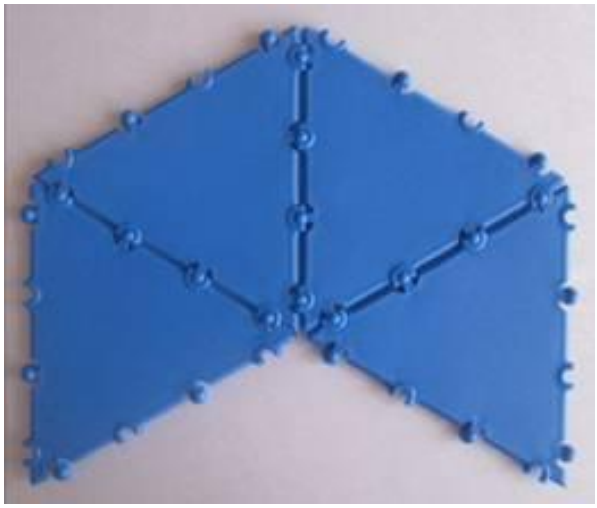

Для изменения размера фигуры берем большие равносторонние треугольники синего цвета:

HOME

Задание №11

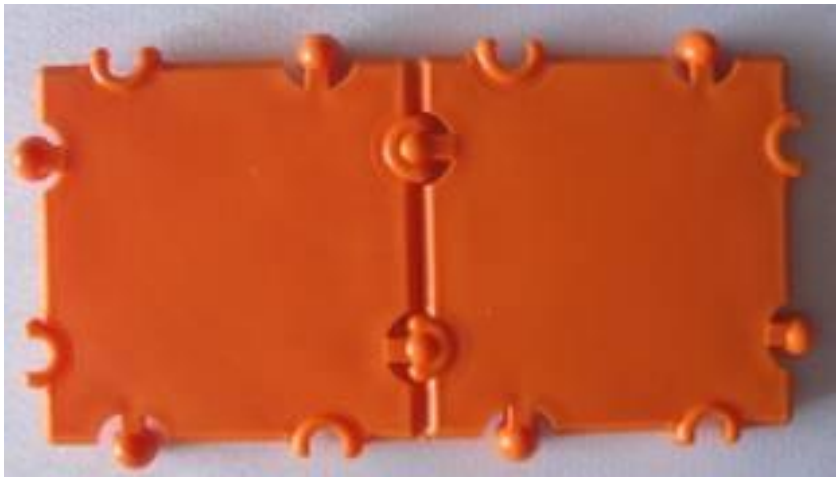

Измени размер и цвет фигуры, используя те же ТИКО-детали :

(придумай несколько вариантов выполнения данного задания)

Выполни это задание с помощью конструктора «ТИКО» :

HOME

Ответы к заданию №11

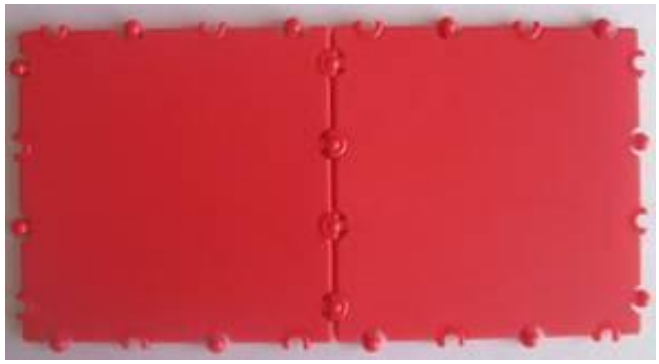

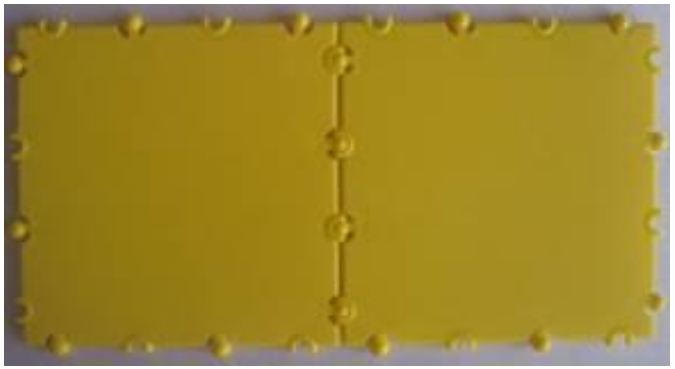

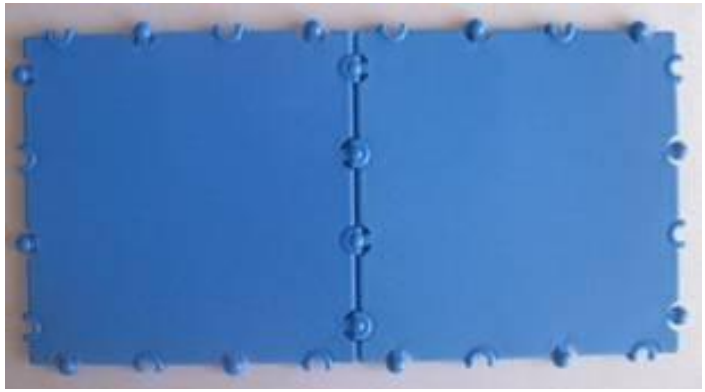

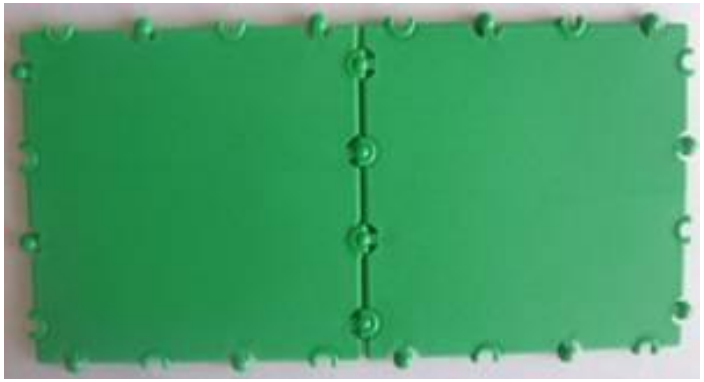

Для составления фигур берем большие квадраты синего, красного, желтого или зеленого цветов:

HOME

Литература:

Шарыгин И.Ф., Ерганжиева Л.Н. Наглядная геометрия
5 - 6 класс. - М.: Дрофа, 2008.

Оборудование для моделирования:

Трансформируемый развивающий конструктор для обучения ТИКО

HOME