«Моя математика» 1 класс

Урок 11

Тема урока: «Число один. Цифра 1.Один и много»

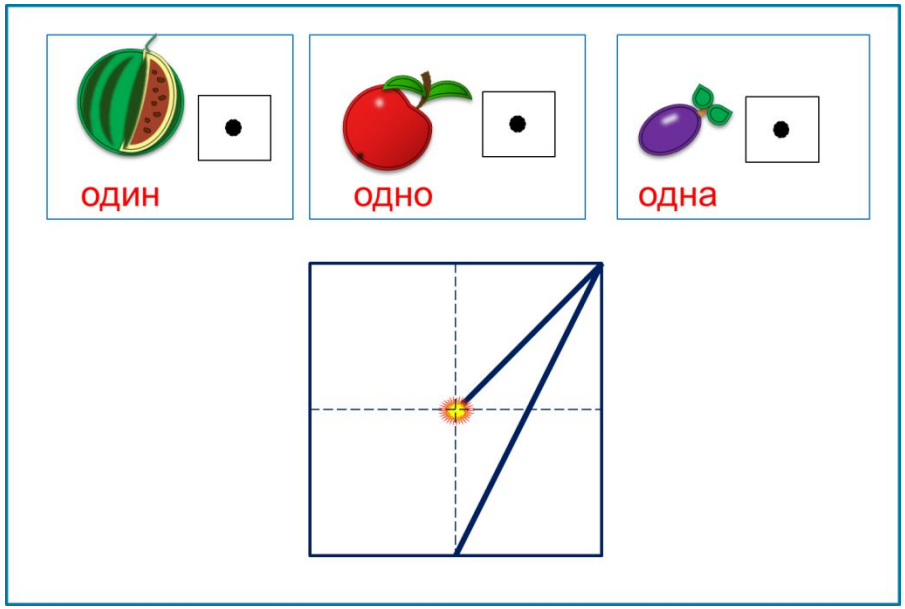

Автор презентации
Татузова Анна Васильевна
http://avtatuzova.ru
учитель школы № 1702
г. Москвы

Советы учителю.

Презентация к уроку составлена на основе заданий, расположенных в учебнике. Рекомендую открыть учебник на странице с данным уроком, прочитать задания и просмотреть их в данной презентации в режиме демонстрации.

Внимание!

Некоторые задания можно выполнять интерактивно. Например, продолжить ряд, сравнить или вставить пропущенные числа. Для этого презентацию надо перевести в режим редактирования.

Урок 11. Число один. Цифра 1. Один и много

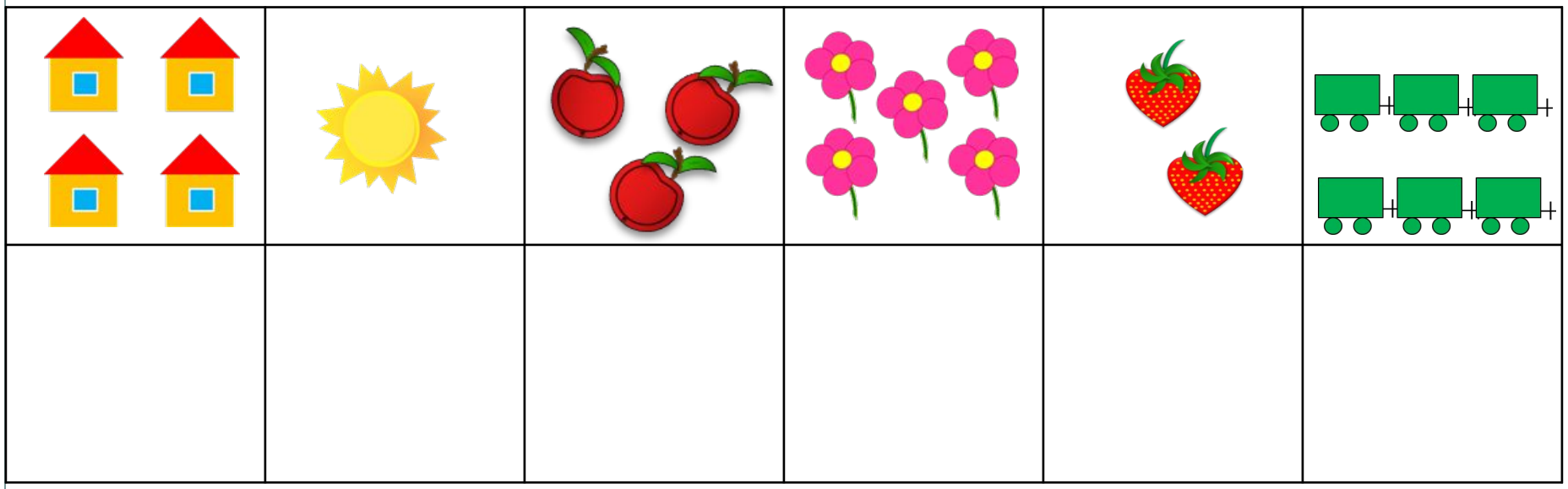

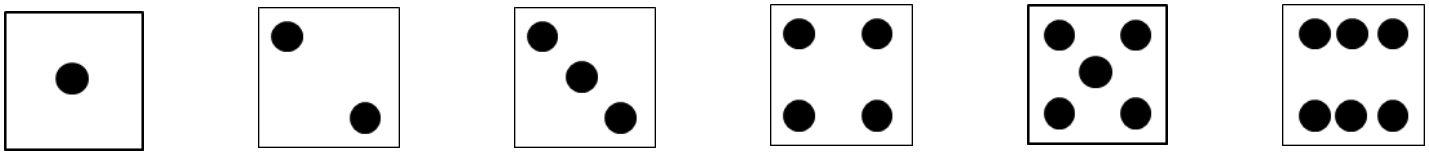

Повторение. Поставить числовые карточки под рисунками так, чтобы число на карточке рассказывало, сколько предметов на рисунке.

Внимание!

Данное задание можно выполнять интерактивно. Для этого презентацию надо перевести в режим редактирования.

Урок 11. Число один. Цифра 1. Один и много

Повторение. Поставить числовые карточки под рисунками так, чтобы число на карточке рассказывало, сколько предметов на рисунке.

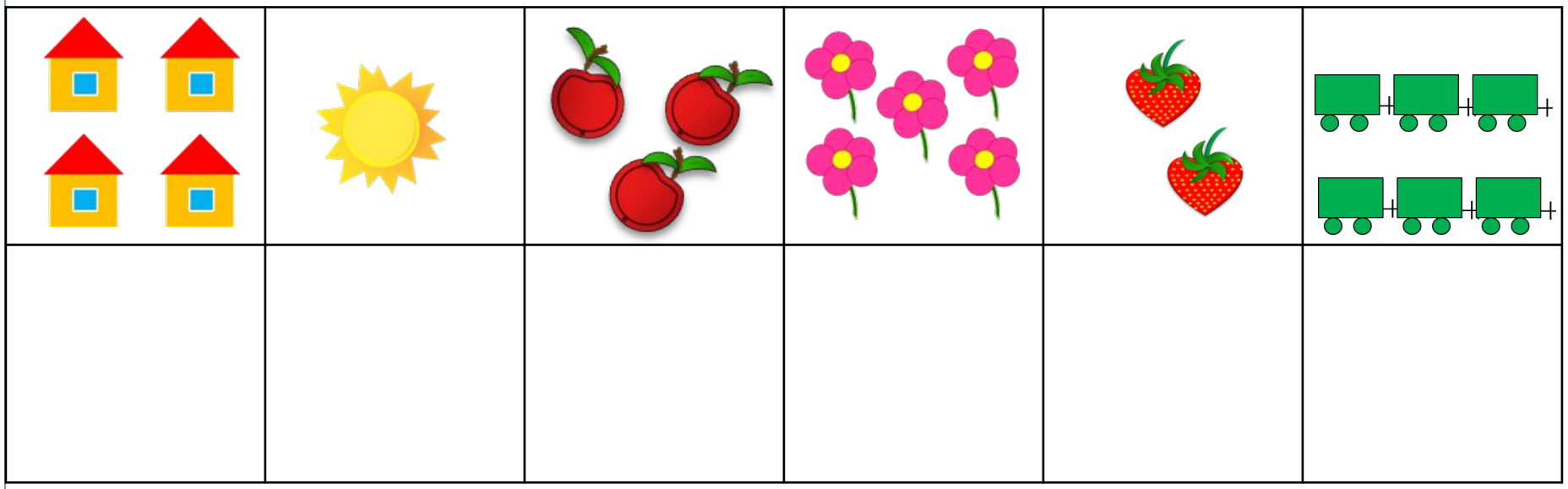

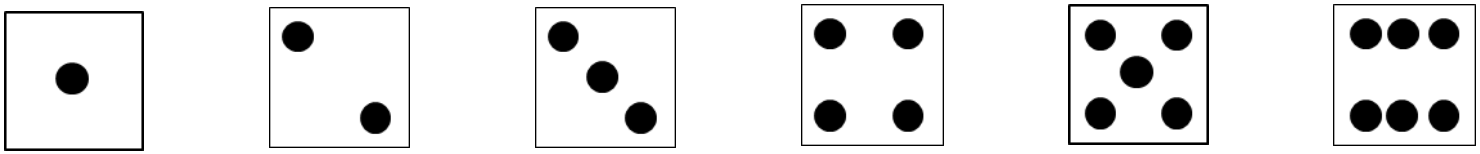

Проверь!

Урок 11. Число один. Цифра 1.Один и много

1.

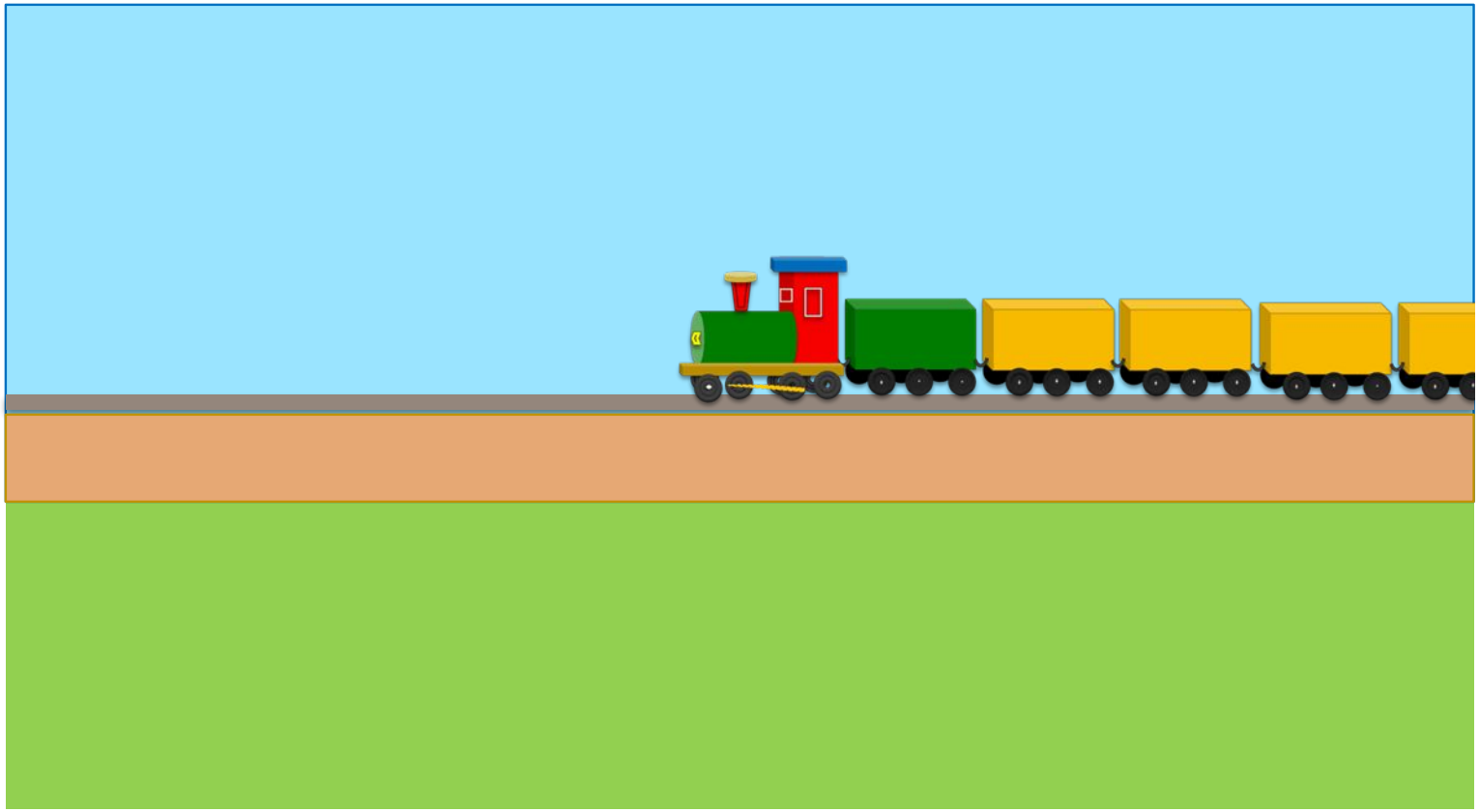

Помоги Пете сосчитать вагоны на рисунке. Сколько зелёных вагонов? Сколько жёлтых?

ОДИН

МНОГО

Урок 11. Число один. Цифра 1.Один и много

2.

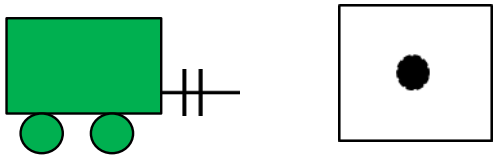

Положи на стол столько же кругов, сколько вагонов на рисунке Пети.

Урок 11. Число один. Цифра 1.Один и много

3. Назови число предметов на каждом рисунке.

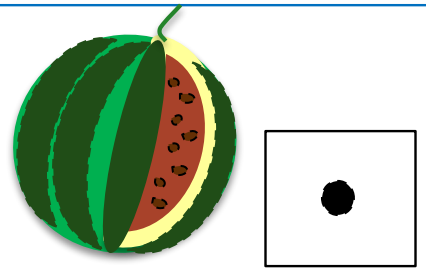

один

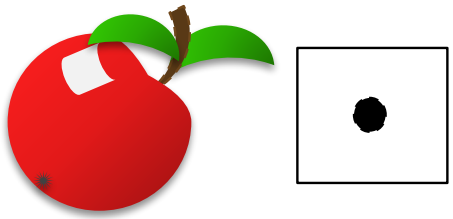

одно

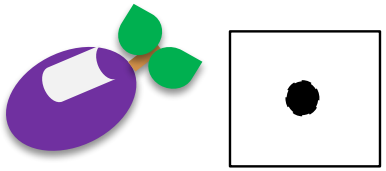

одна

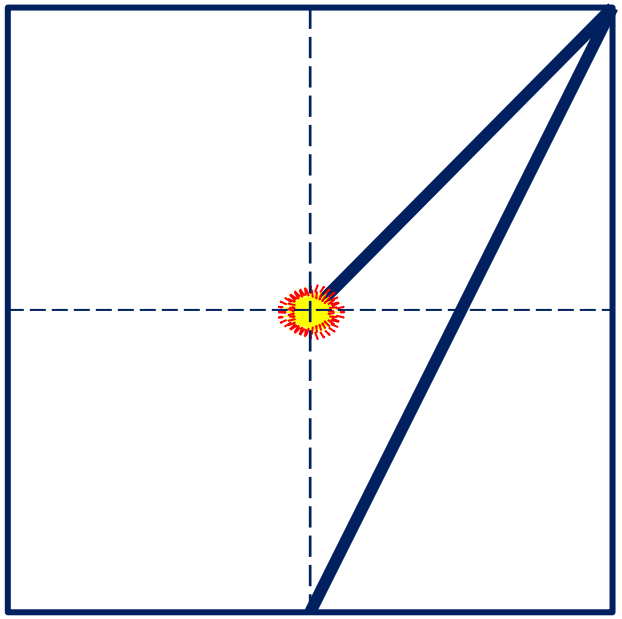

Число один записывают знаком – цифрой 1.

Урок 11. Число один. Цифра 1.Один и много

4.

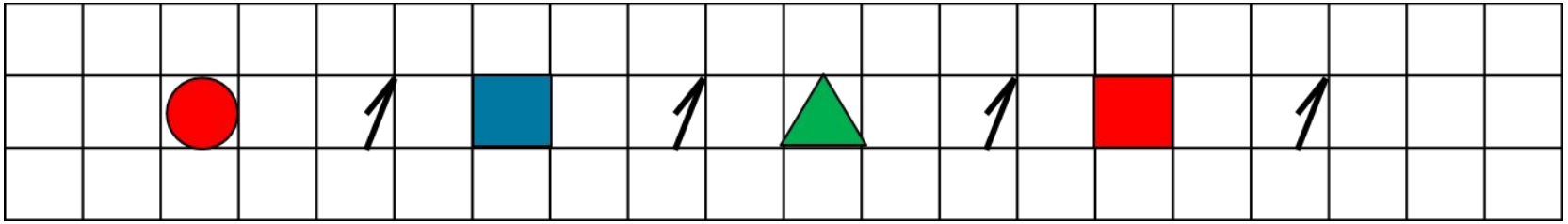

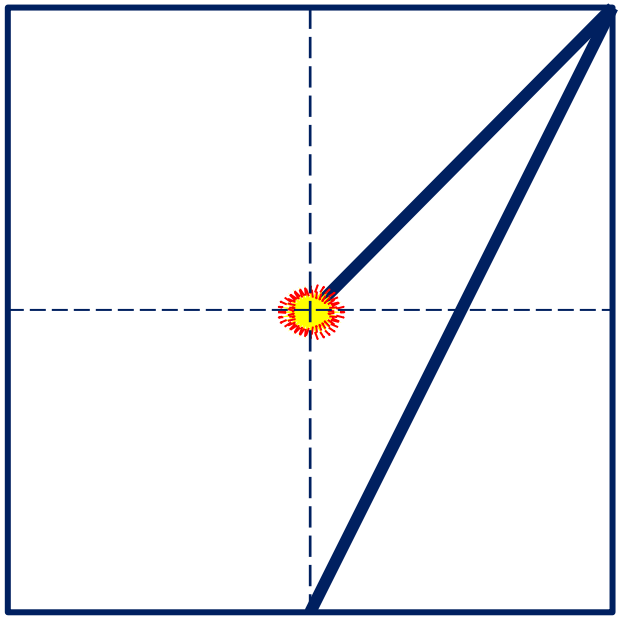

Спиши. Продолжи ряды.

Урок 11. Число один. Цифра 1.Один и много

5. Сколько точек на рисунке справа?

Сколько точек на рисунке слева?

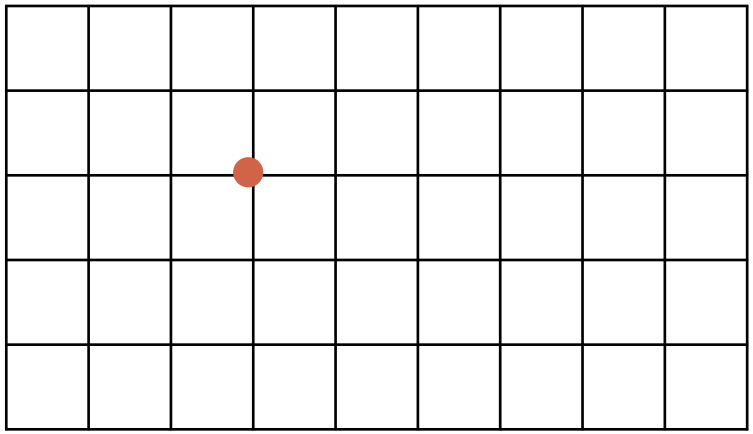

одна

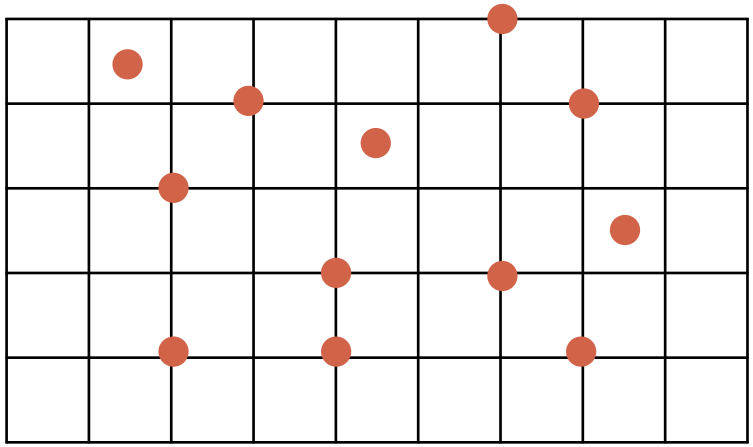

много

- Сравни число точек.

Урок 11. Число один. Цифра 1.Один и много

7.

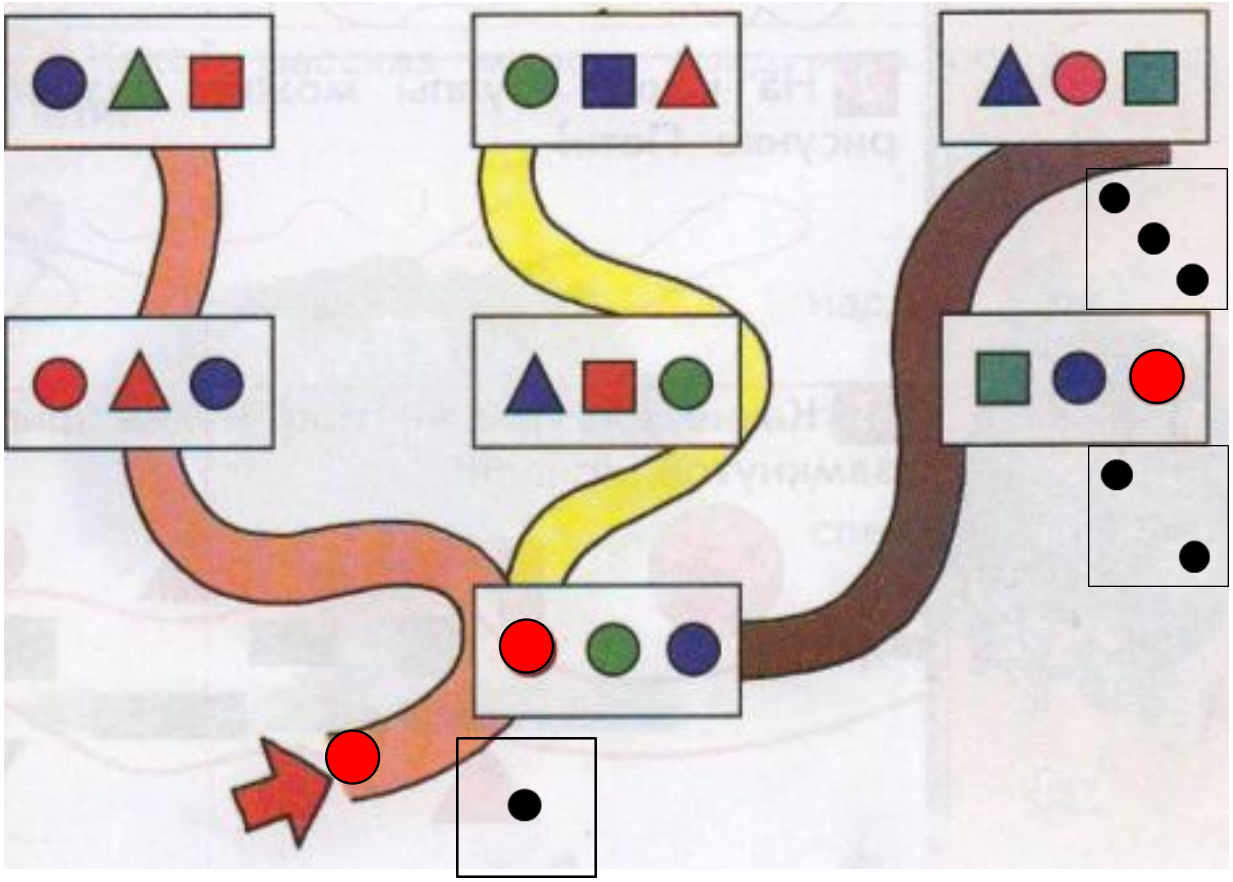

Помоги Кате найти тропинку по которой надо пройти, чтобы набрать наибольшее число красных кругов

Урок 11. Число один. Цифра 1.Один и много

7.

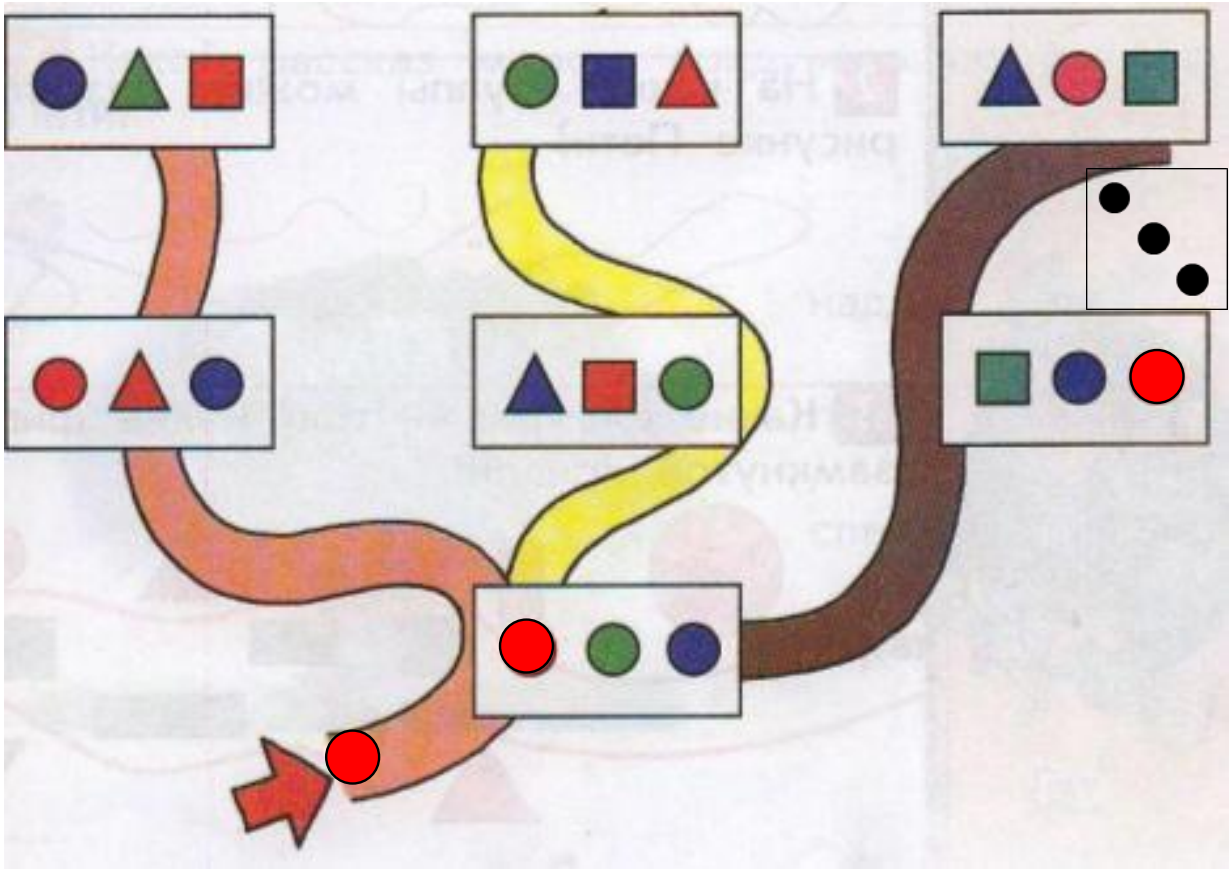

Помоги Кате найти тропинку по которой надо пройти, чтобы набрать наибольшее число красных кругов

Урок 11. Число один. Цифра 1.Один и много

7.

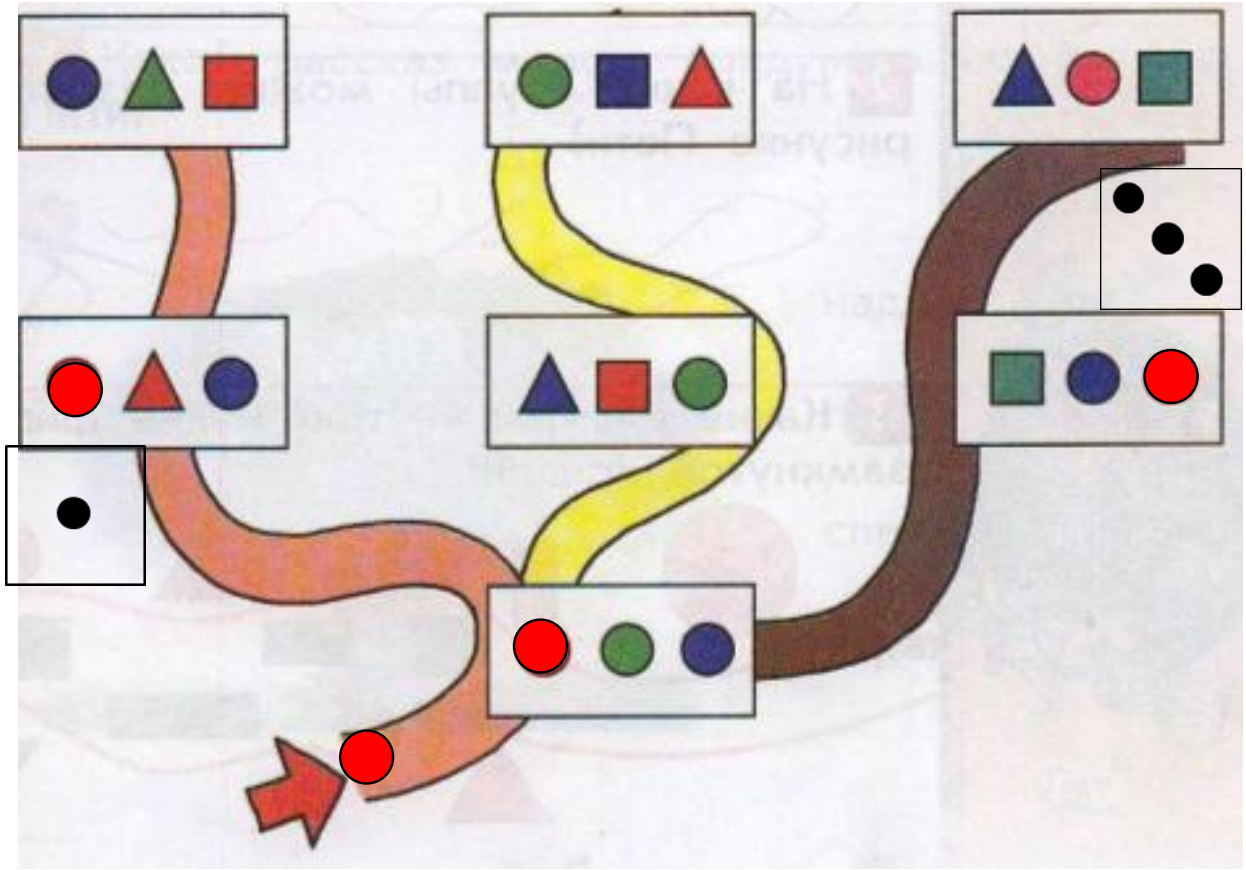

Помоги Кате найти тропинку по которой надо пройти, чтобы набрать наибольшее число красных кругов

Спасибо!