# Урок – презентация.

Составители:
Каплунова Зоя Николаевна
Шахавалова Татьяна Георгиевна
МОУ «СОШ № 37»
г. Кемерово

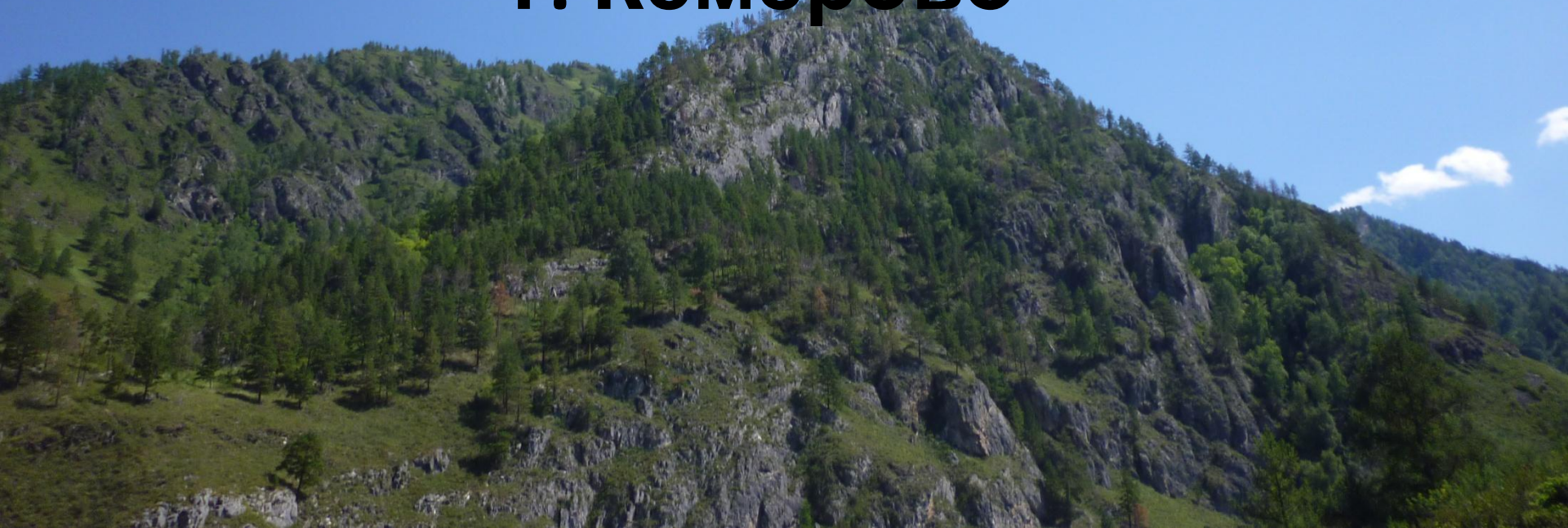

# Урок – состязание по теме: «Виды углов. Измерение углов». 5 класс

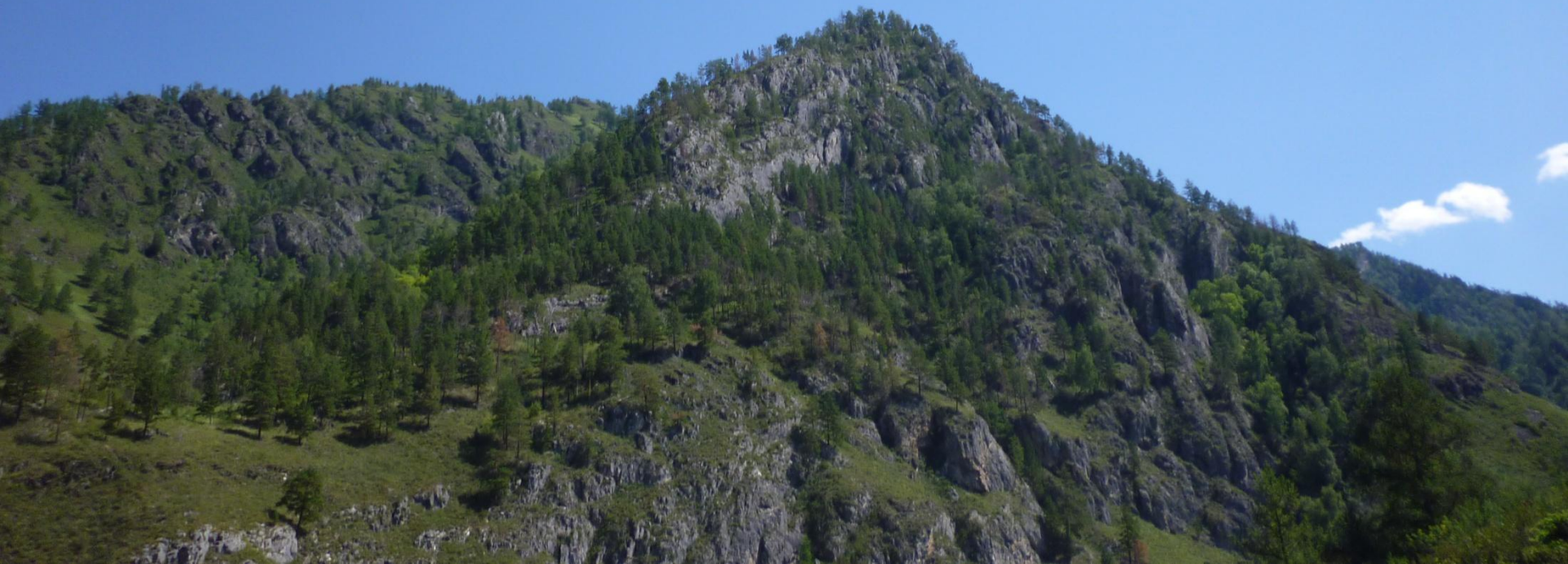

# Цель:

- повторить и закрепить основные вопросы по данной теме; познакомиться на практике со свойством суммы углов в треугольнике;
- развивать геометрическую интуицию, глазомер;
- воспитывать познавательный интерес к предмету и аккуратность.

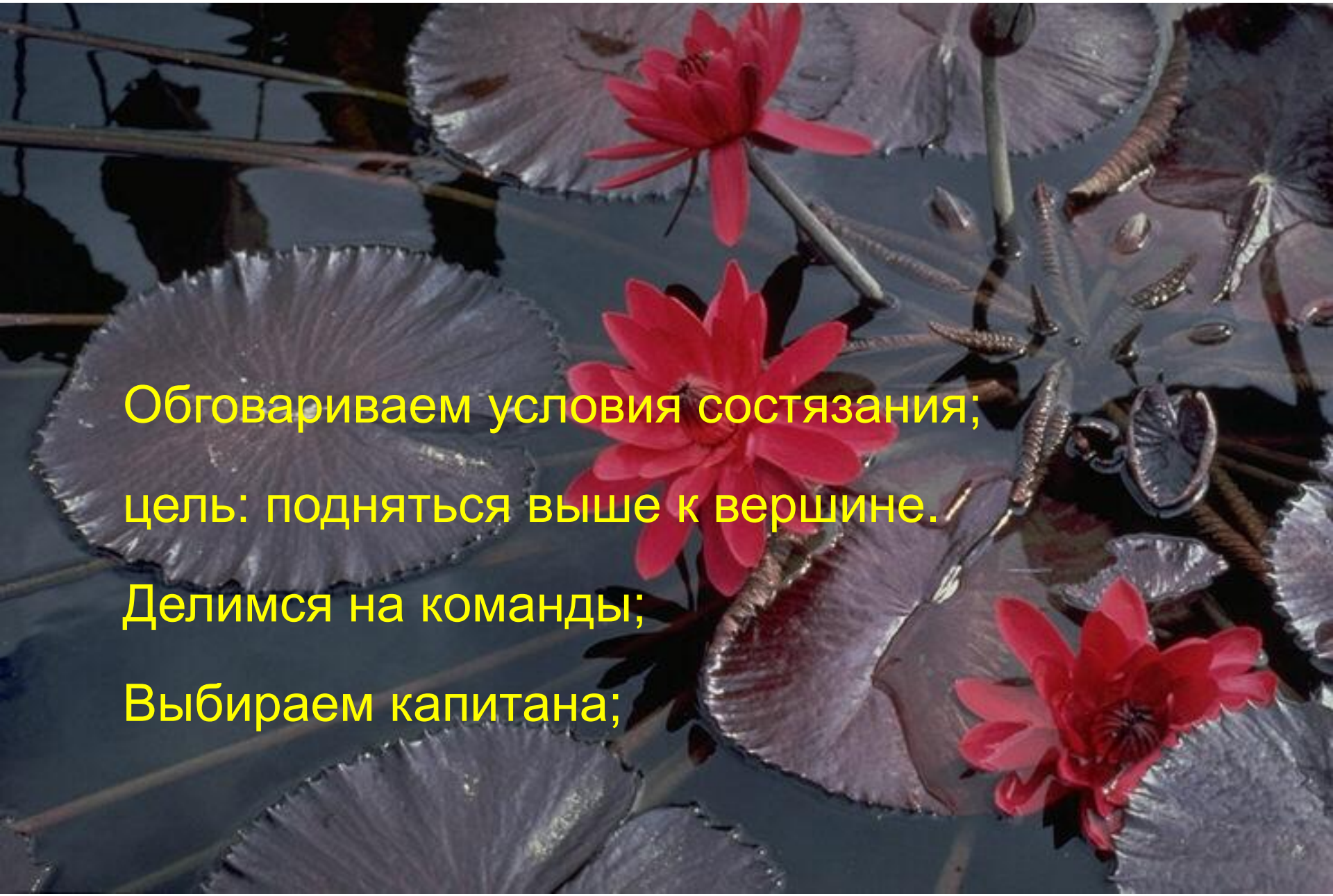

Обговариваем условия состязания;

цель: подняться выше к вершине.

Делимся на команды;

Выбираем капитана;

# У Г О Л

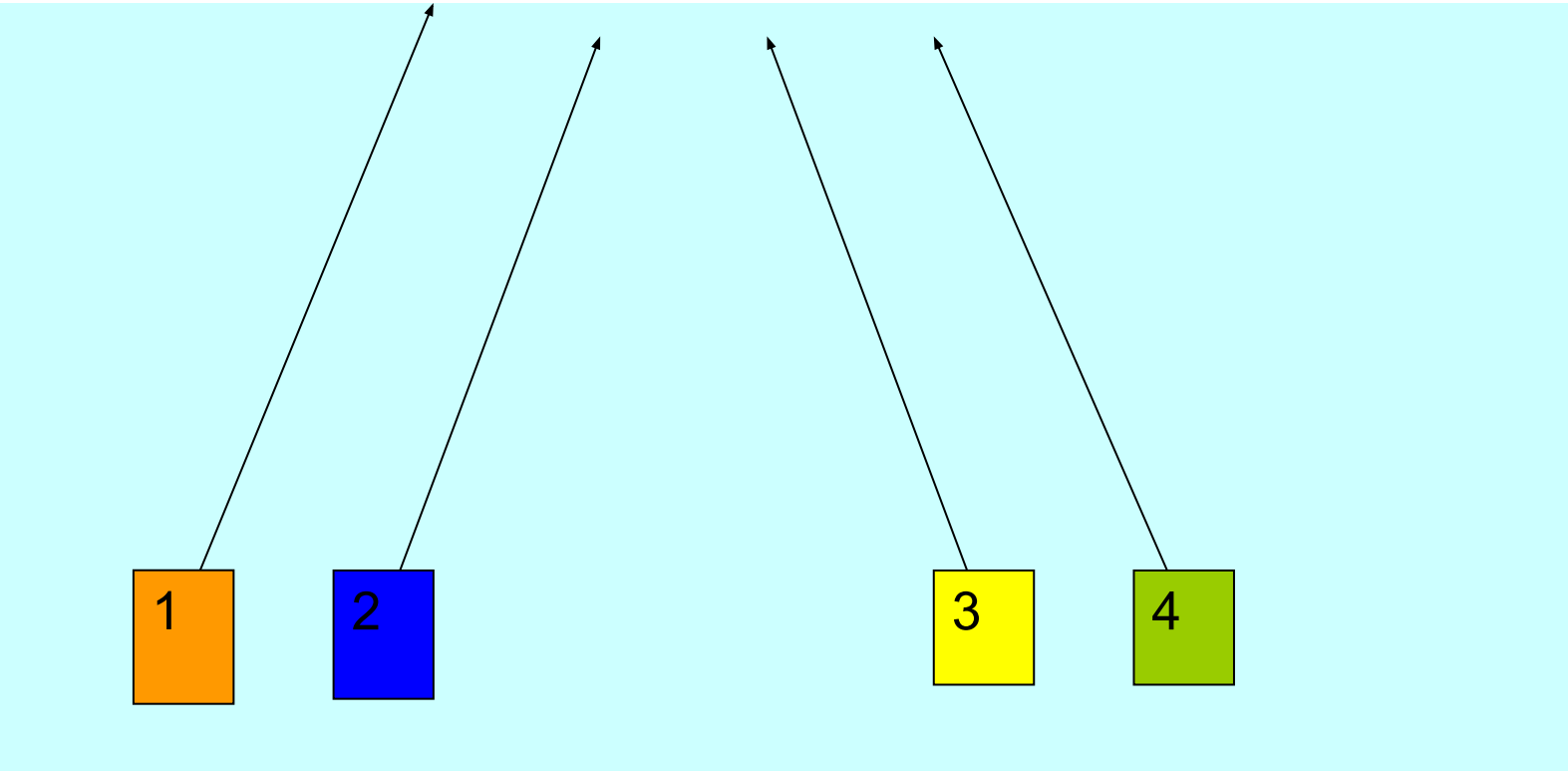


**У - умные, Г - грамотные,**
**О - организованные, Л - любознательные**

# Найдите на этом рисунке острые, тупые и прямые углы

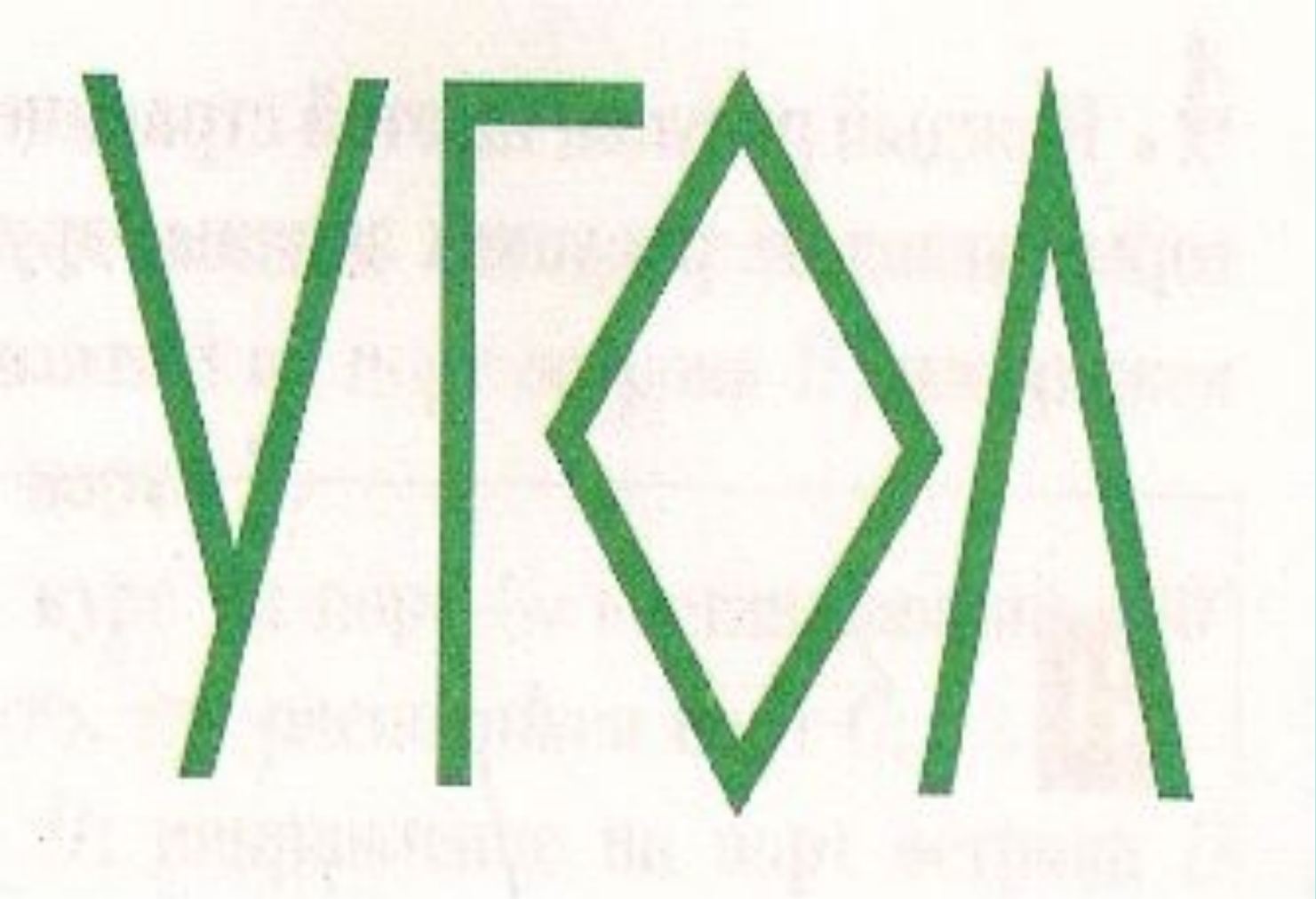

# Проверь свой глазомер

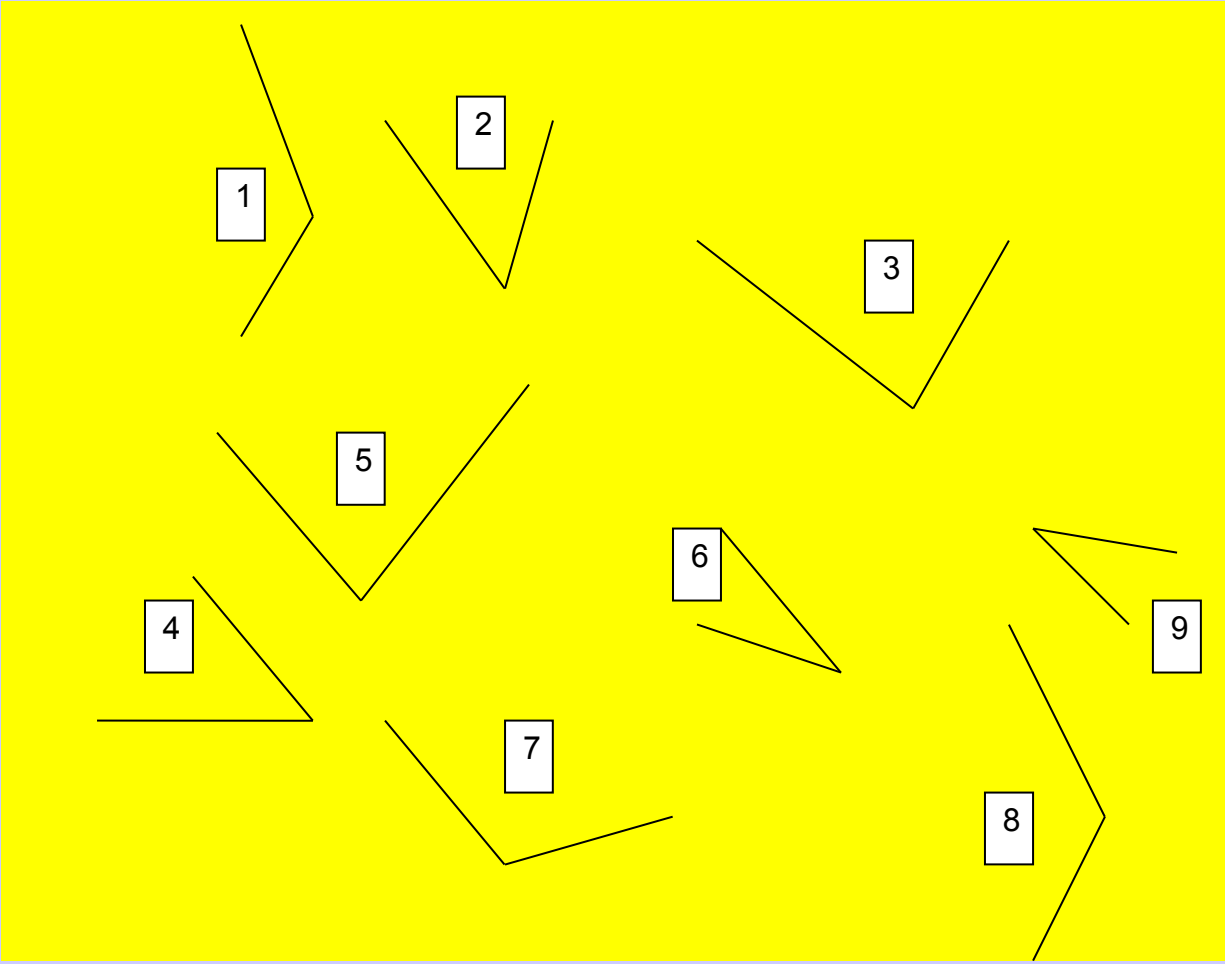

Определить *на глаз* равные между собой углы.

# Определить градусную меру углов по рисунку

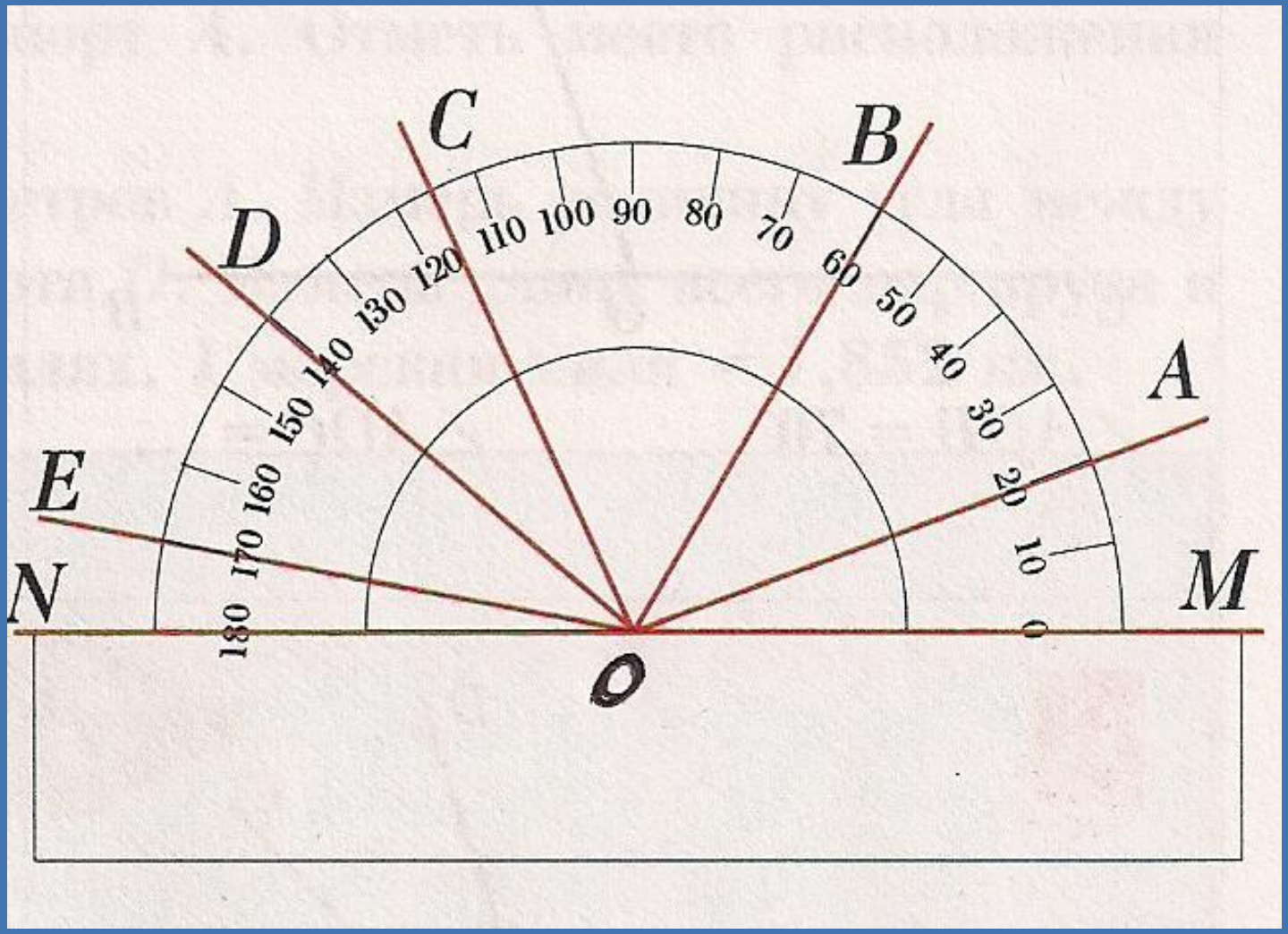

| 1 команда | 2 команда | 3 команда | 4 команда |
|---|---|---|---|
| ∟AOM= | ∟BOM= | ∟DOM = | ∟EOM= |
| ∟COA= | ∟DOB= | ∟NOC= | ∟EOC= |

# Найти и вычеркнуть лишнее слово

1) внутренний
острый
вывернутый
тупой
прямой

2) тупые
вертикальные
прямые
снежные
острые

# Найти и вычеркнуть лишний рисунок

3) 4)

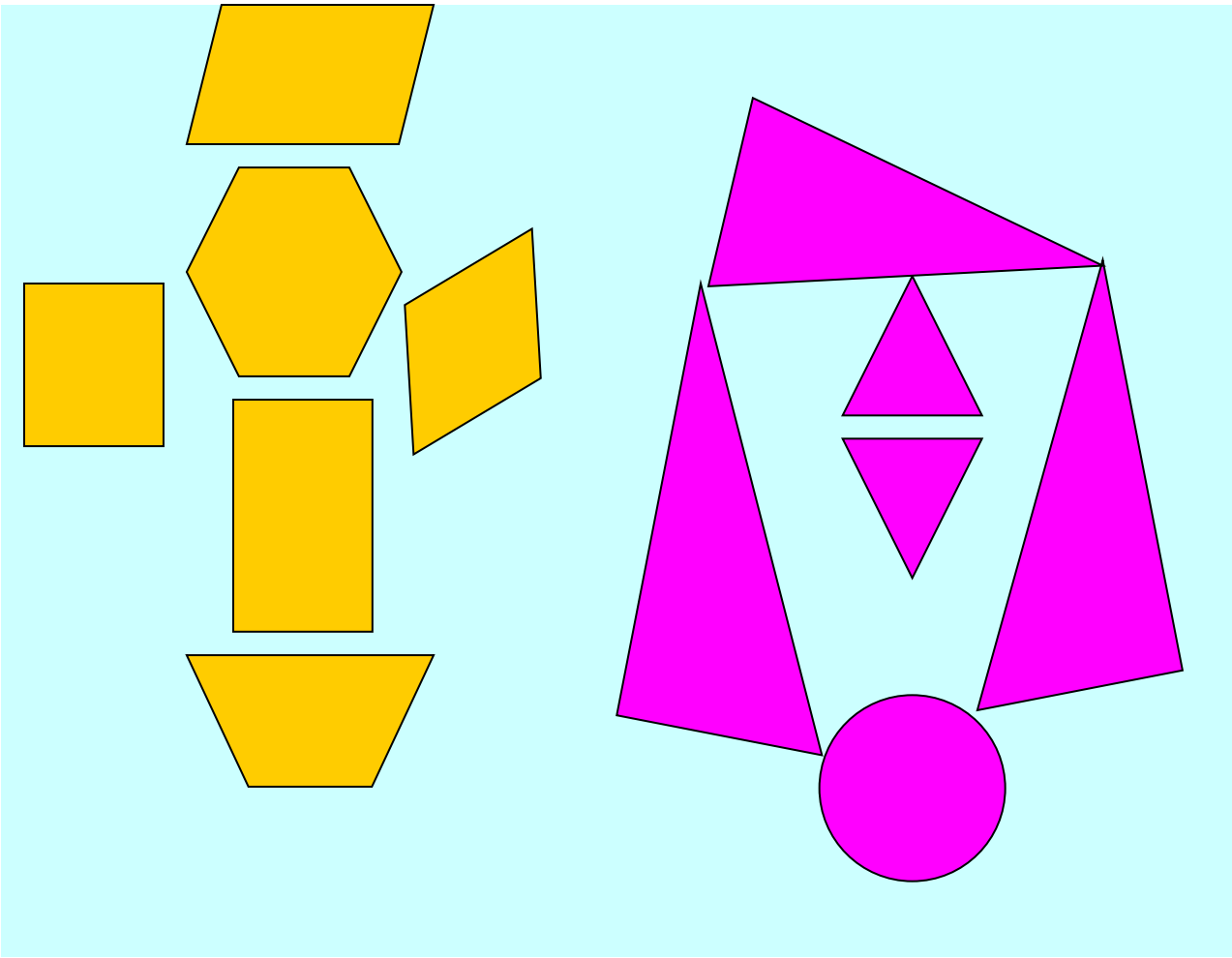

# На всех часах определить градусную меру угла между маленькой и большой стрелкой

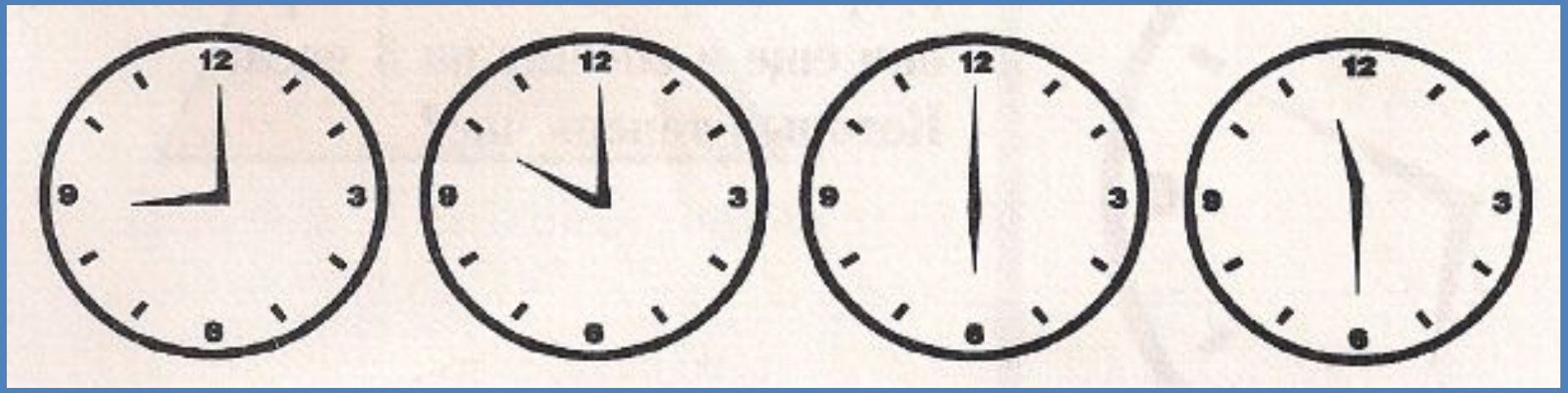

№1 №2 №3 №4

# Исследовательская работа. Определить сумму углов в треугольнике. Сделать вывод.

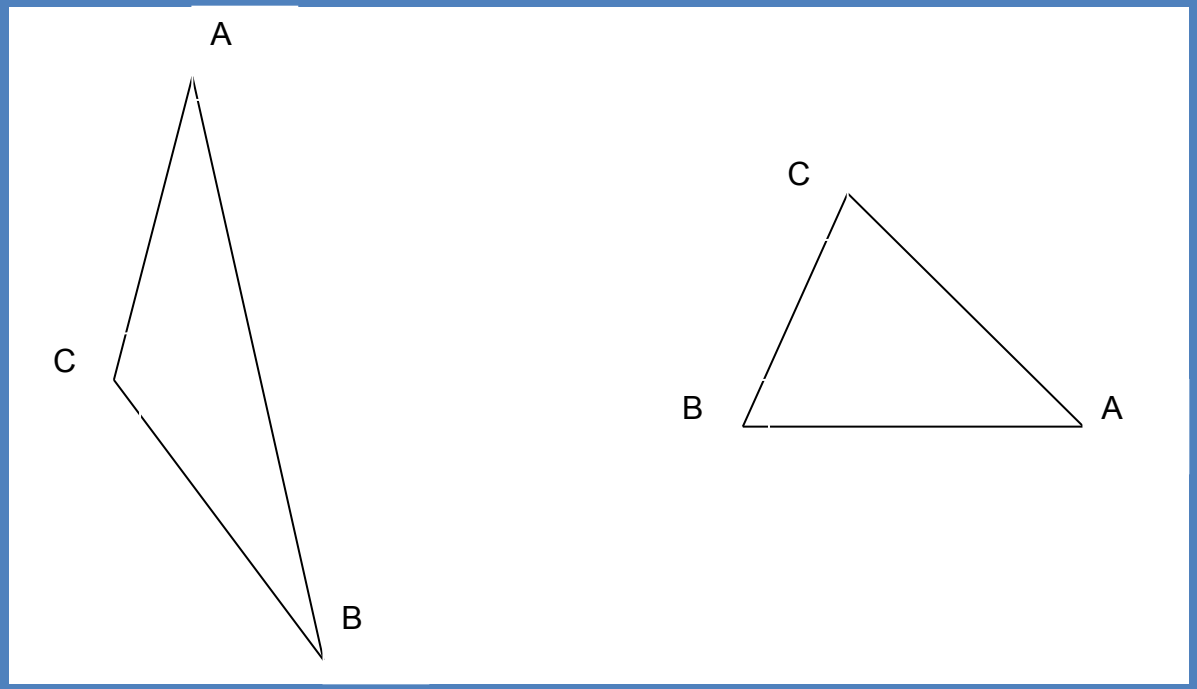


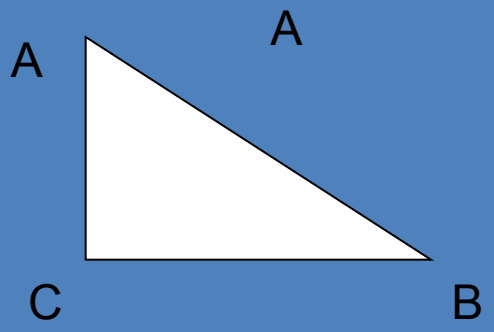


| | |
|---|---|
| $\angle A$ | |
| $\angle B$ | |
| $\angle C$ | |
| $\angle A + \angle B + \angle C$ | |

# Пользуясь рисунком, ответить на вопросы:

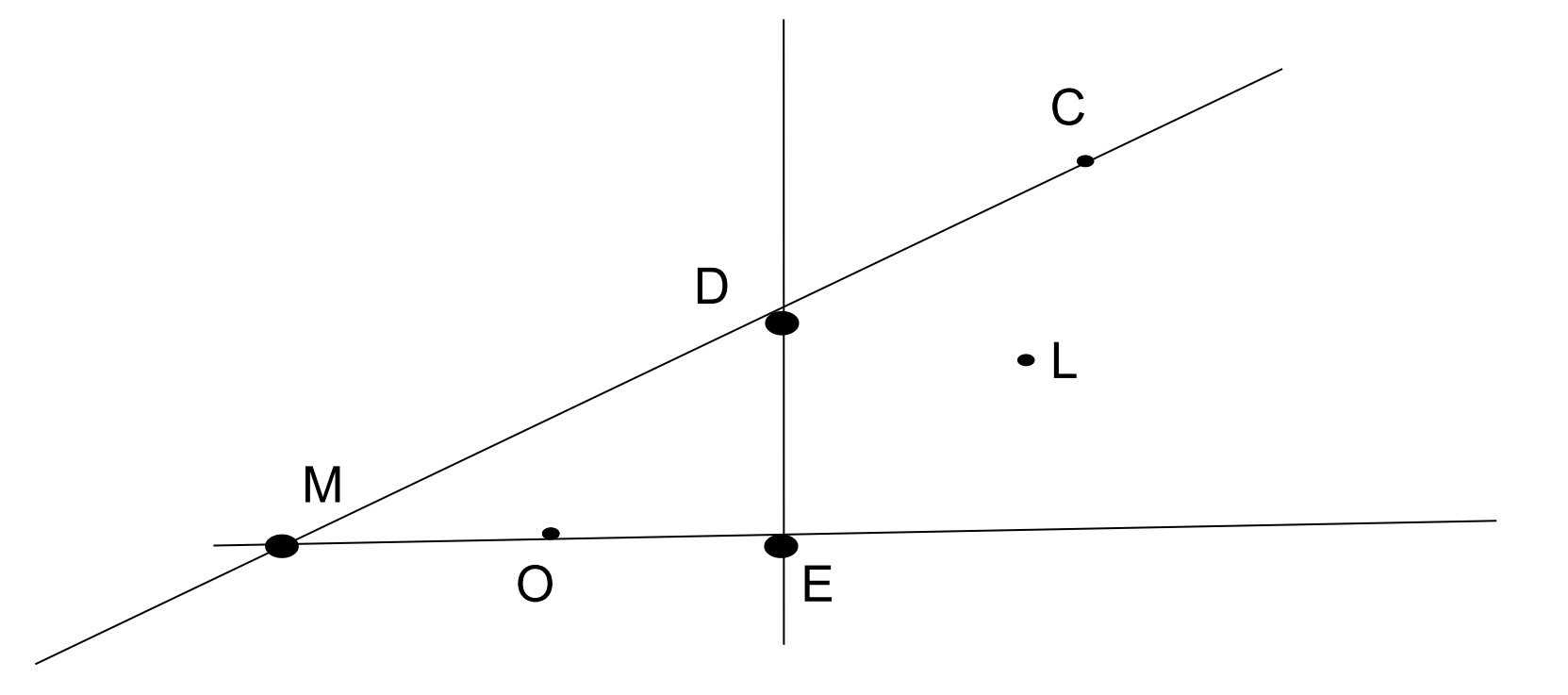

1. Точка … не лежит на луче DM, но лежит на луче MD.

2. Точка … является вершиной прямого угла.

3. Точка … лежит внутри отрезка MC.

4. Точка … - вершина угла MOE.

5. Точка … не принадлежит ни одной прямой.

6. Точка … - середина отрезка ME.

7. В точке … пересекаются лучи CD и EM.

# Оценить сумму градусных мер данных углов

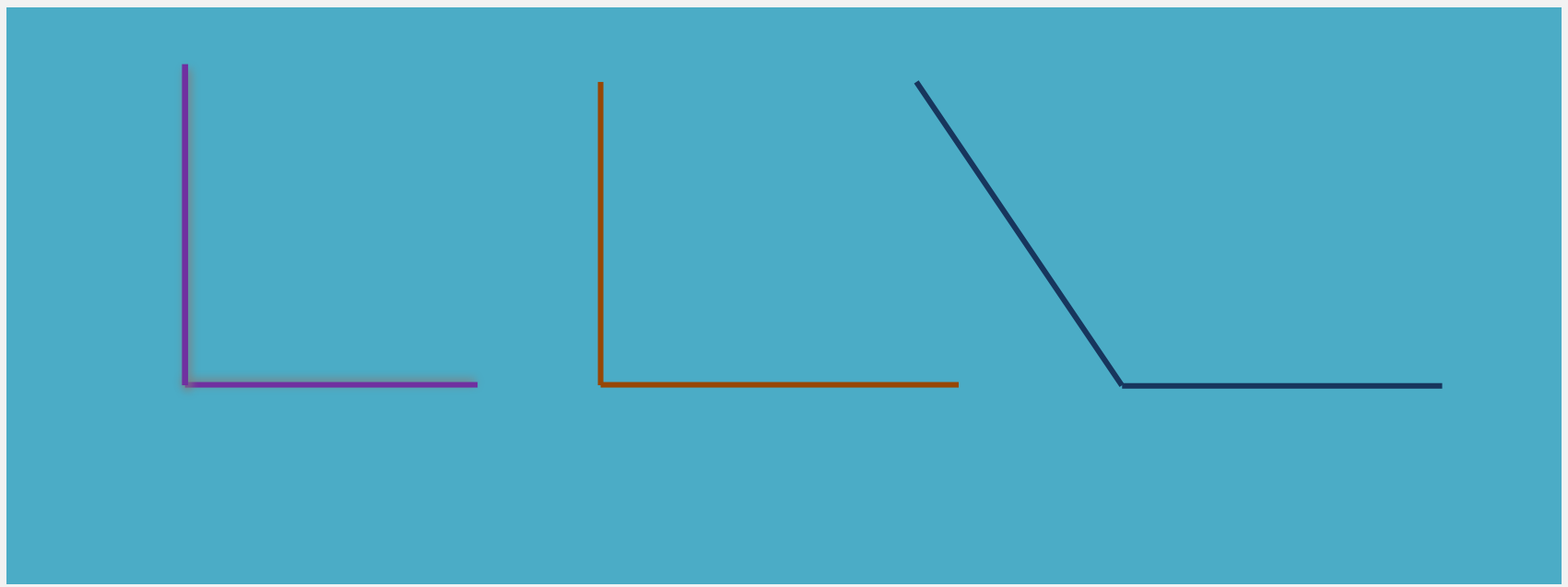

а)$0° < \alpha < 270°$ б)$270° < \alpha < 360°$ в)$180° < \alpha < 270°$

**α-сумма трех углов**

# Оценить сумму градусных мер данных углов

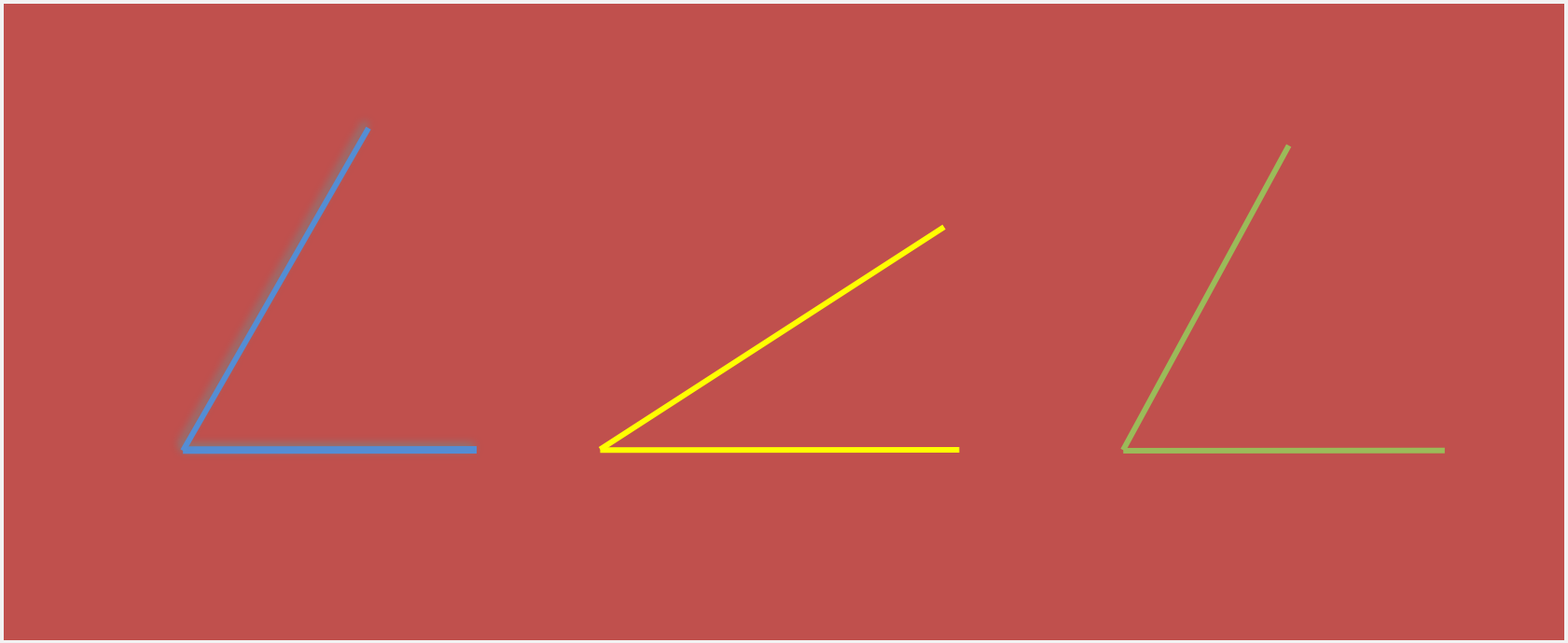

а)$0° < \alpha < 270°$ б)$270° < \alpha < 360°$ в)$180° < \alpha < 270°$

**α-сумма трех углов**

# Оценить сумму градусных мер данных углов

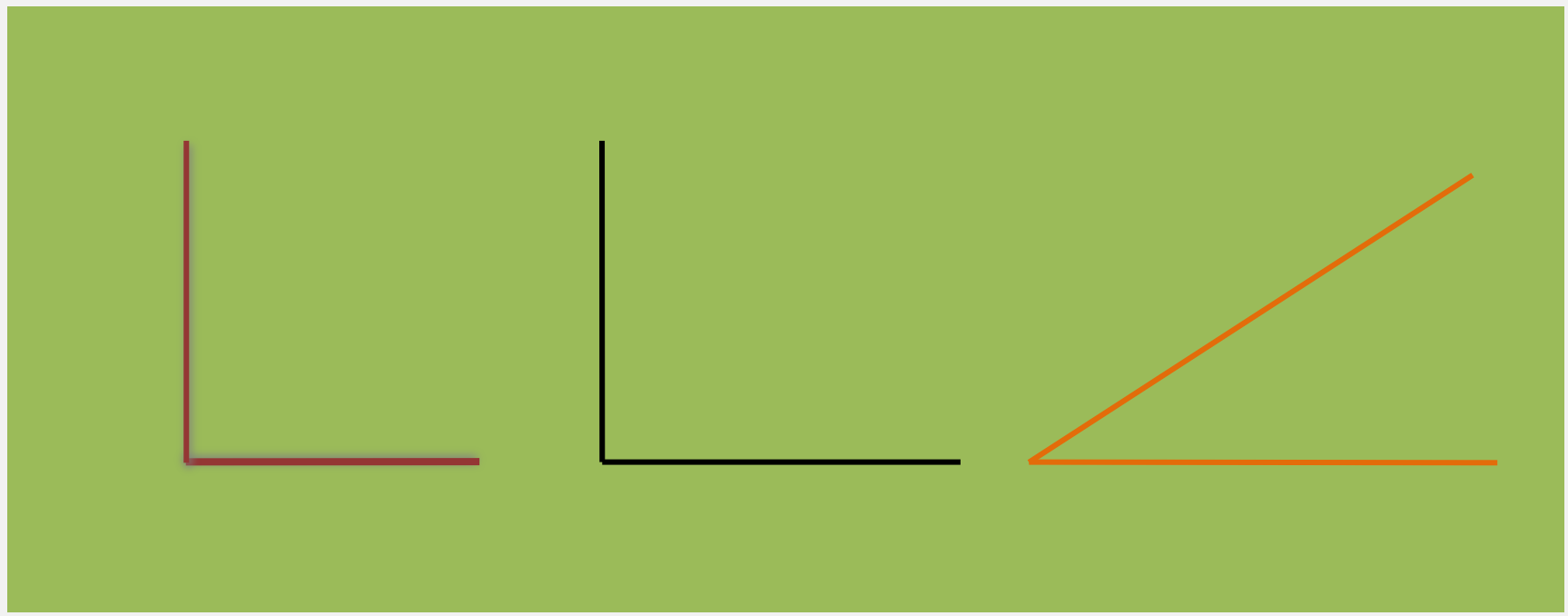

а)$0° < \alpha < 270°$ б)$270° < \alpha < 360°$ в)$180° < \alpha < 270°$

**α-сумма трех углов**

# Мы на вершине

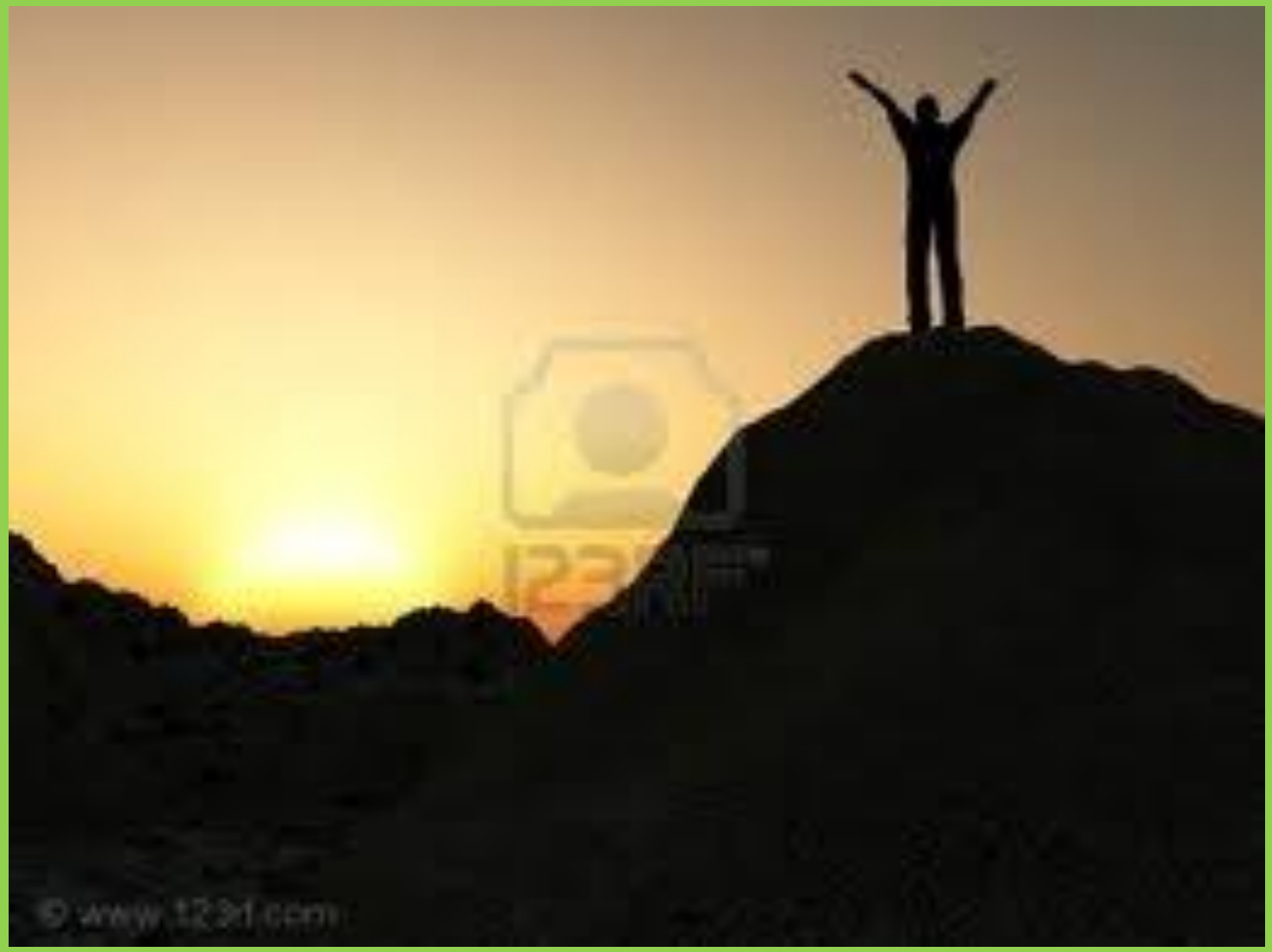

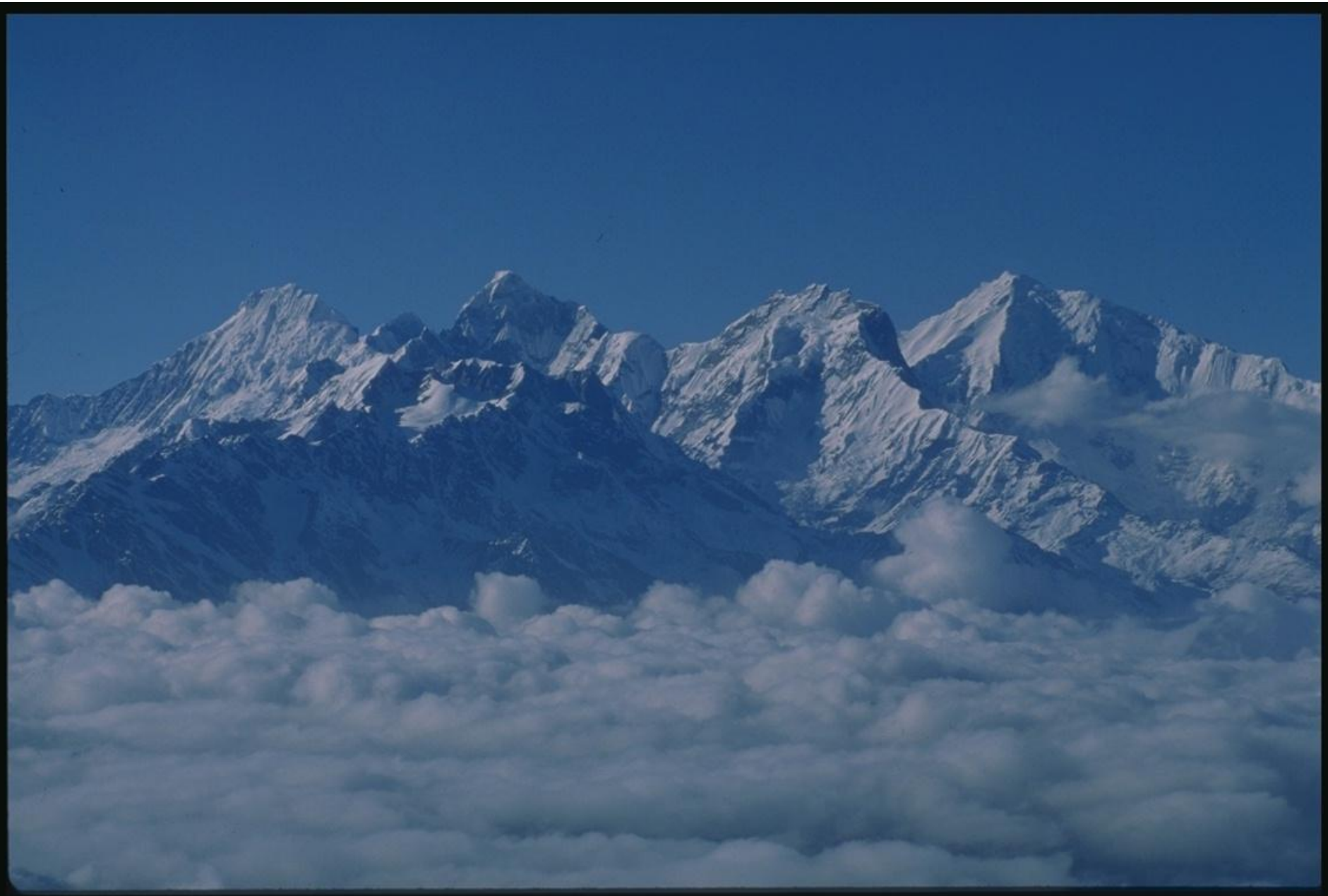

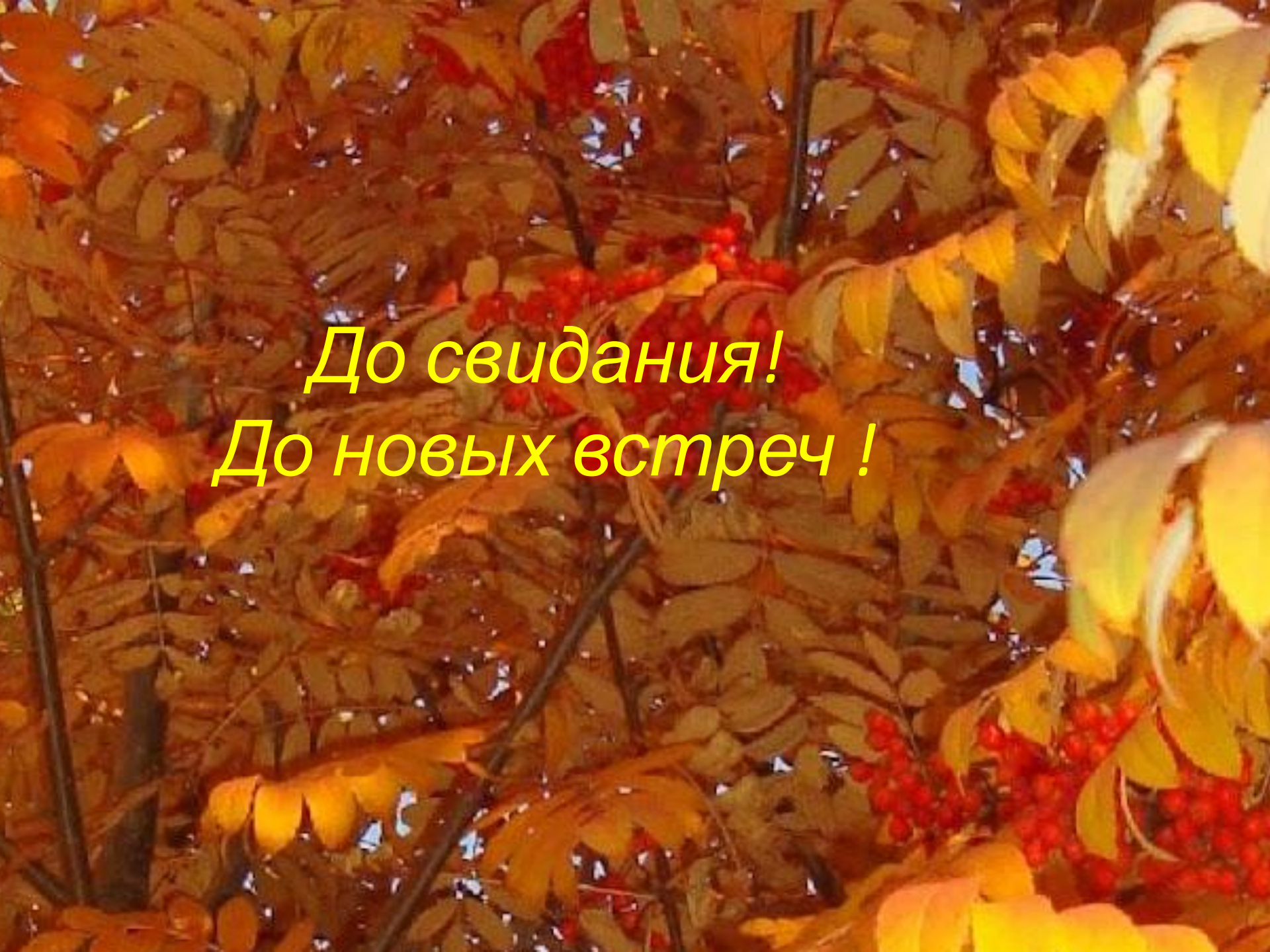
До свидания!
До новых встреч !

# Найти величину угла

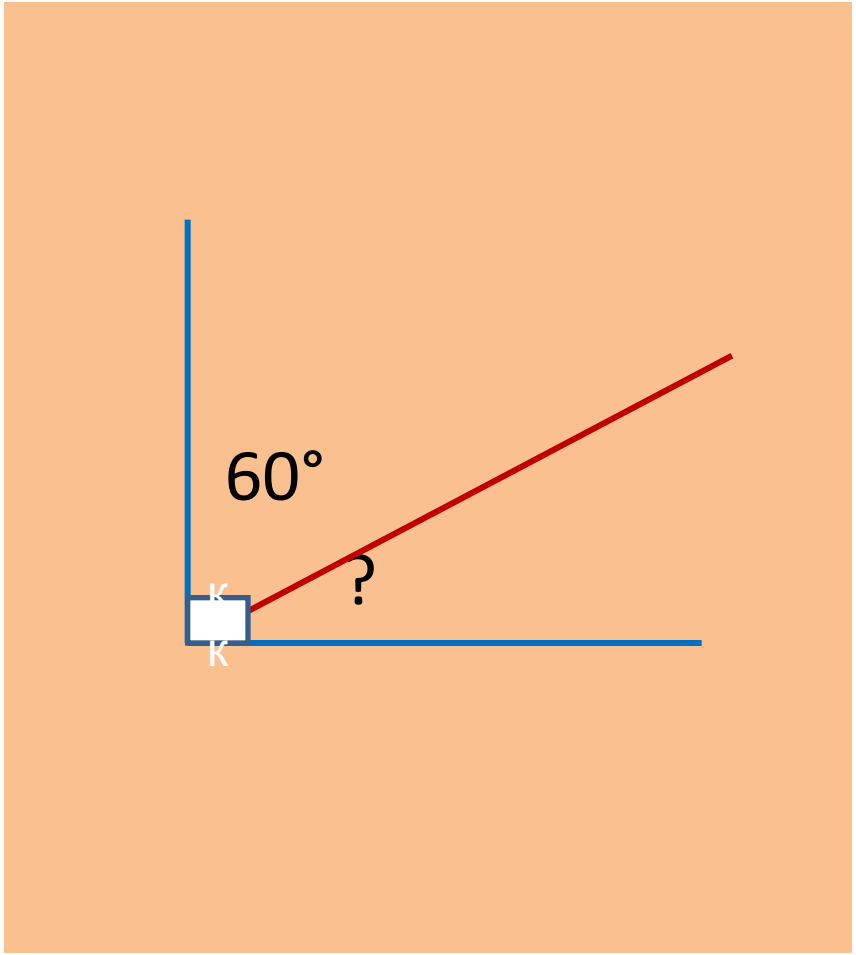


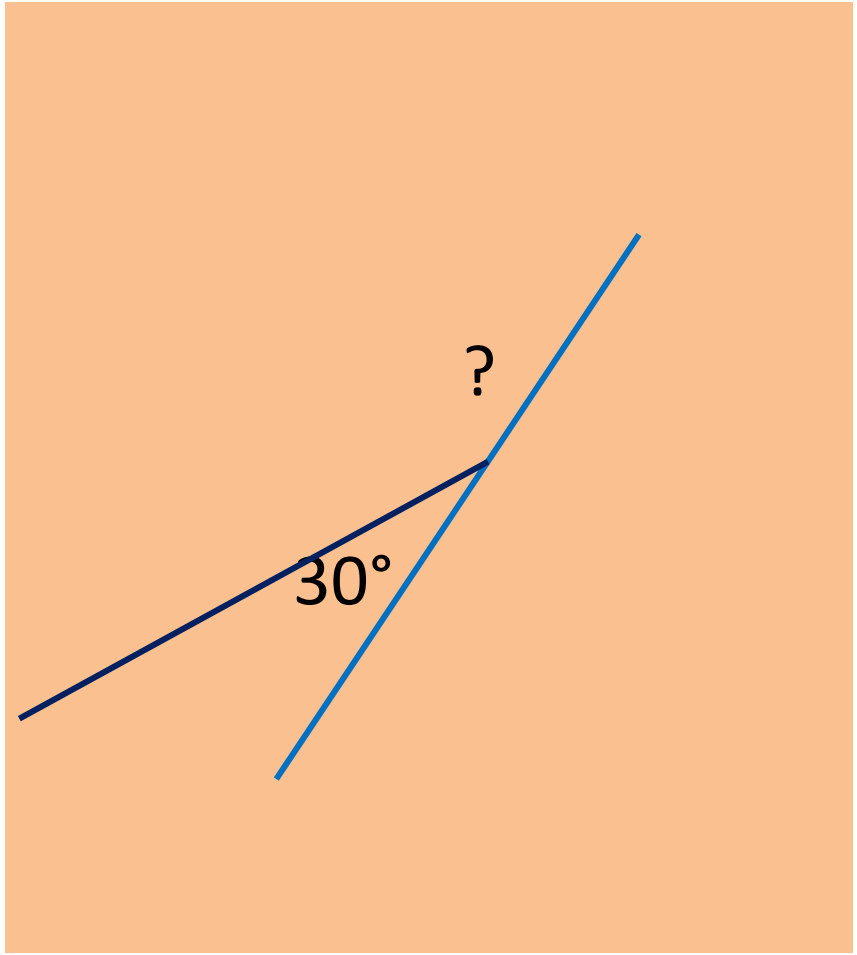