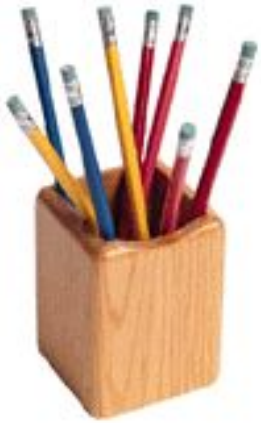

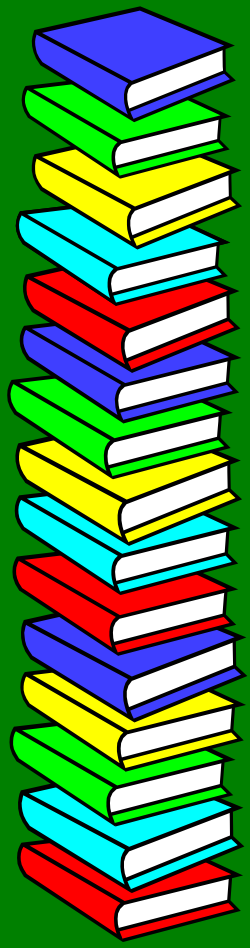

ПЛОЩАДЬ. ЕДИНИЦЫ ПЛОЩАДИ.

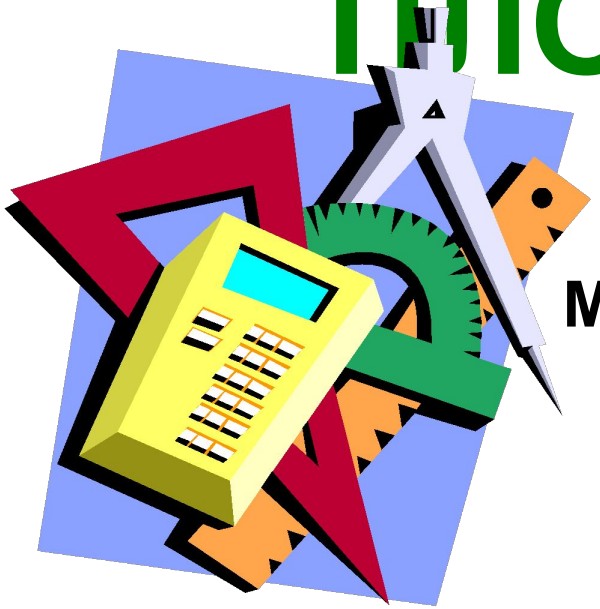

3 КЛАСС
МАТЕМАТИКА

УЧИТЕЛЬ Н.Н. НИЧИПОРУК

РАБОТА С ГЕОМЕТРИЧЕСКИМ МАТЕРИАЛОМ

КАК МОЖНО СРАВНИТЬ ЭТИ ФИГУРЫ?

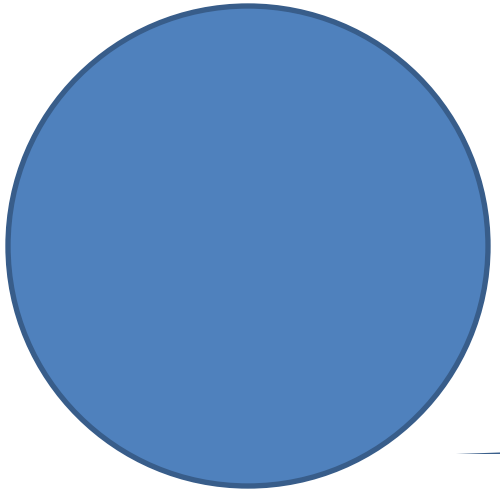

Они имеют **РАВНЫЕ ПЛОЩАДИ**

СРАВНИТЕ ФИГУРЫ

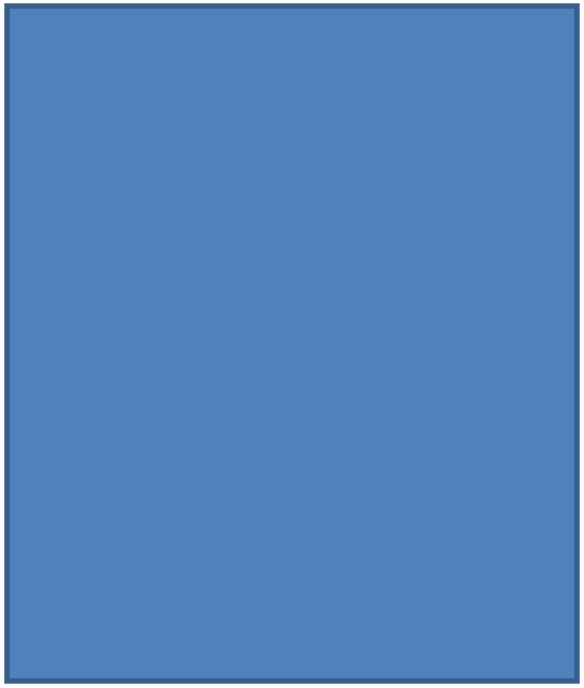

ПЛОЩАДЬ
треугольника
меньше
ПЛОЩАДИ
квадрата

Что можно сказать про площадь треугольника?

СРАВНИТЕ ФИГУРЫ

Площадь больше

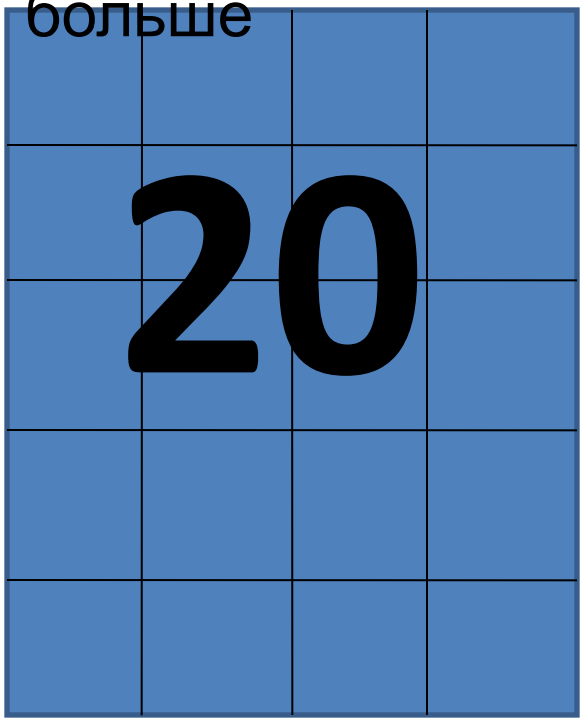

Площадь меньше

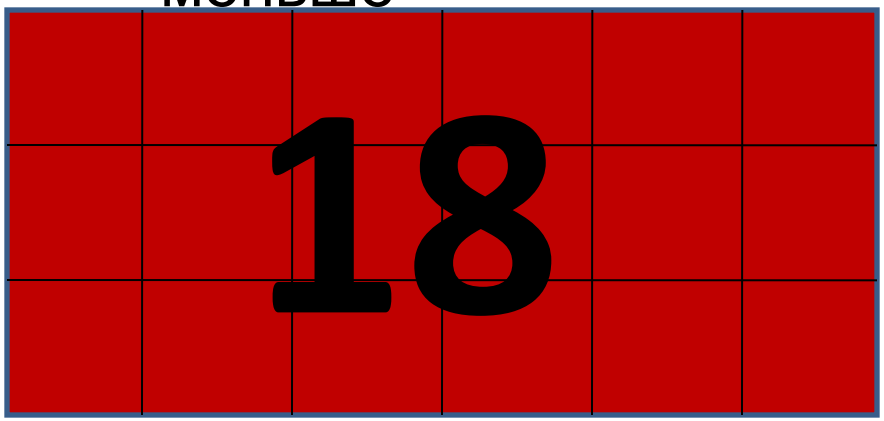

Можно ли на «глаз» или наложением определить, площадь какой фигуры больше?

СРАВНИТЕ ФИГУРЫ

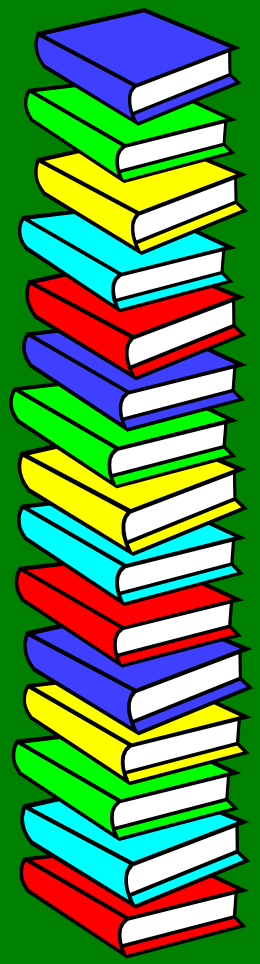

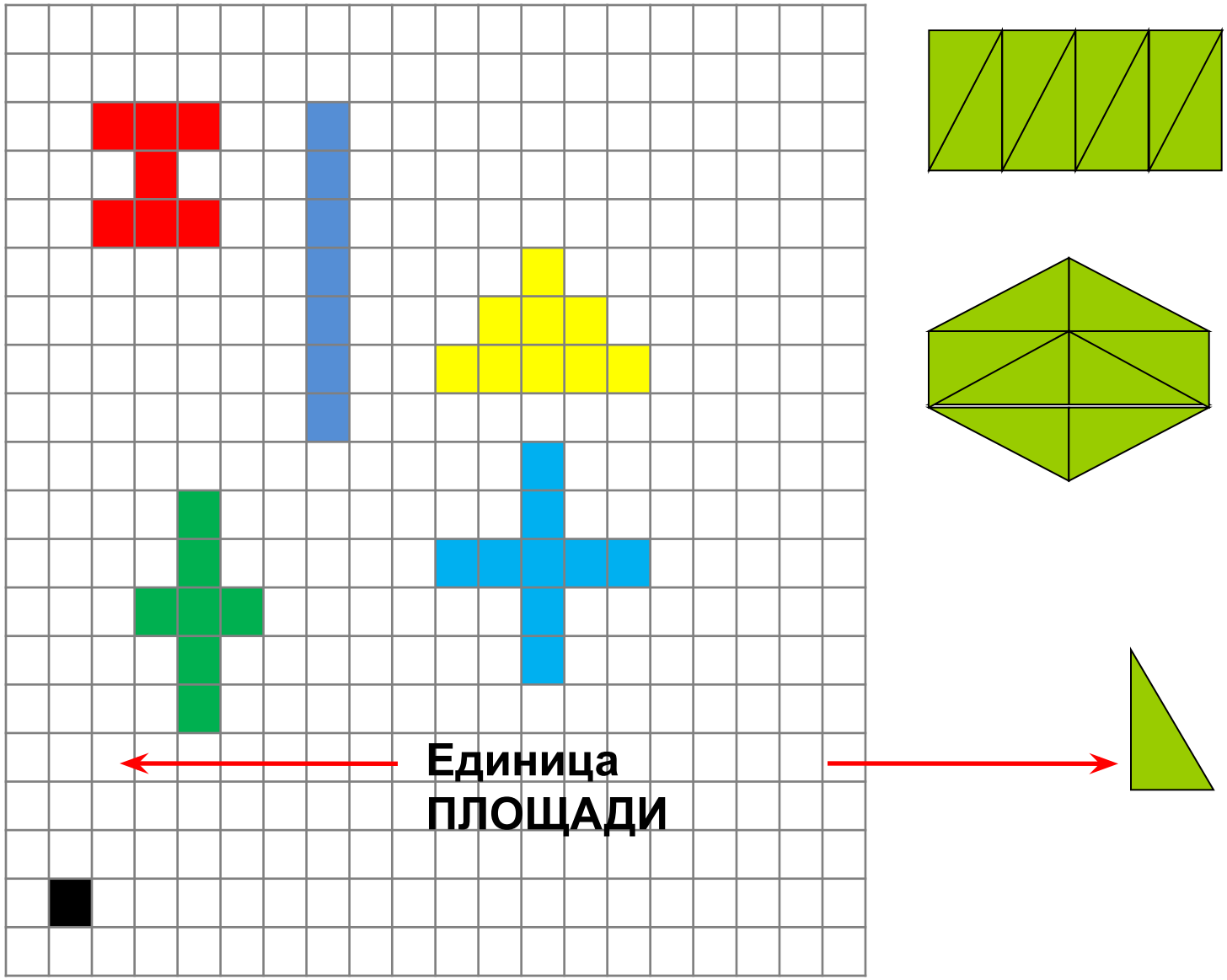

СПРАВКА

При разных мерках получается разный результат измерения.

Поэтому *сравнивать, складывать и вычитать величины можно только тогда, когда они выражены одинаковыми мерками.*

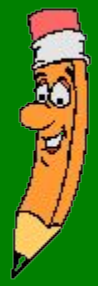

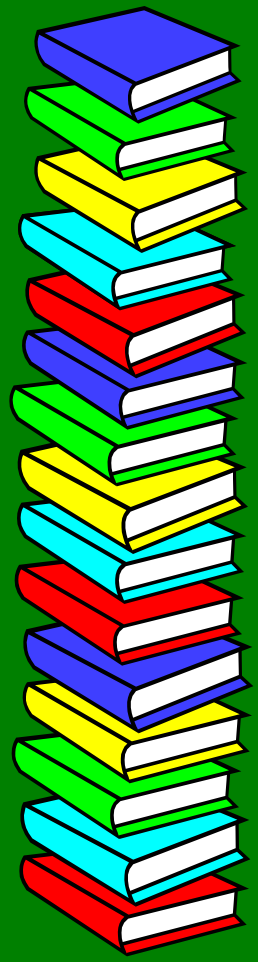

Площадь фигуры - величина, показывающая сколько места занимает фигура на плоскости.

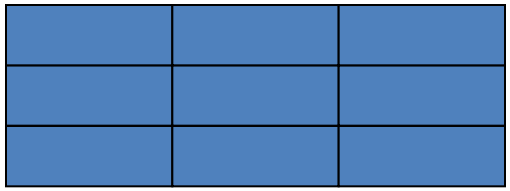

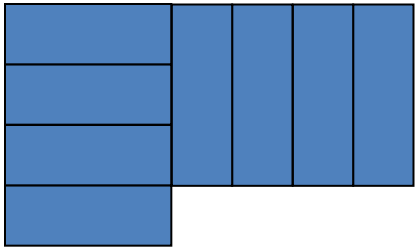

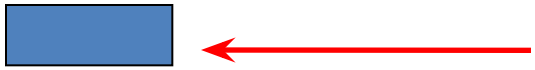

Единица ПЛОЩАДИ

S - площадь фигуры

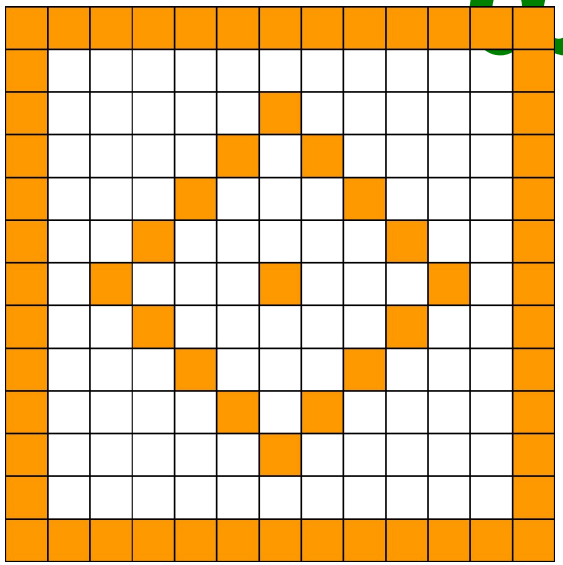

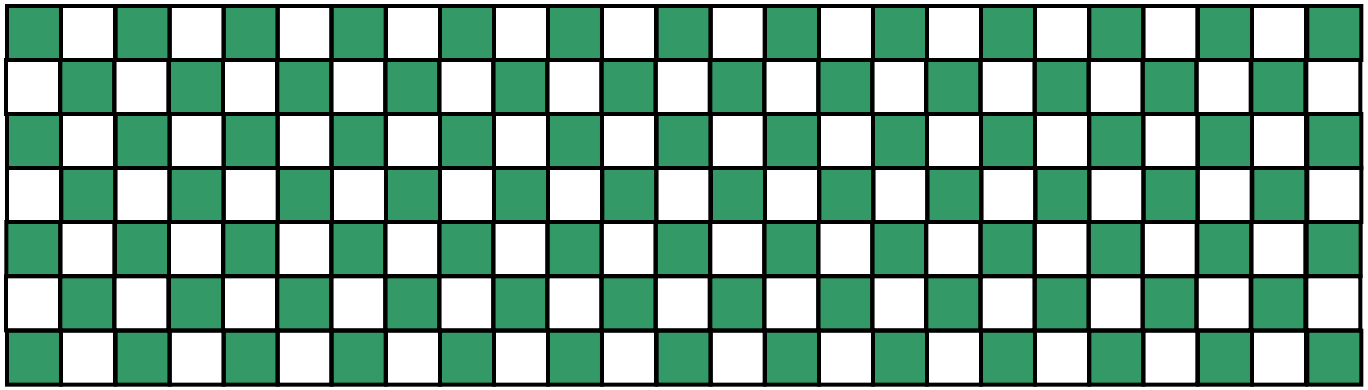

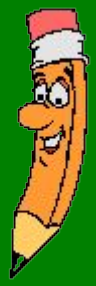

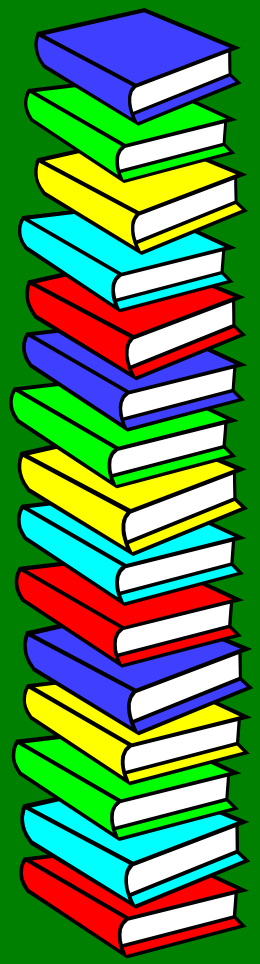

169 клеток

$S_1 < S_2$

175 клеток

НАЧЕРТИ

ПРЯМОУГОЛЬНИК СО СТОРОНАМИ

3 СМ И 5 СМ

ПОСЧИТАЙ СКОЛЬКО КЛЕТОЧЕК В НЕМ ПОМЕСТИЛОСЬ.

ПРОВЕРЬ

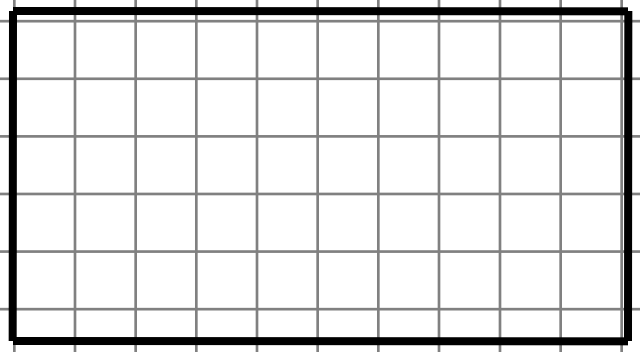

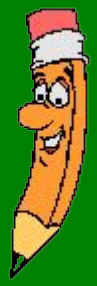

60

S = 60 клеток

Самостоятельная работа в учебнике

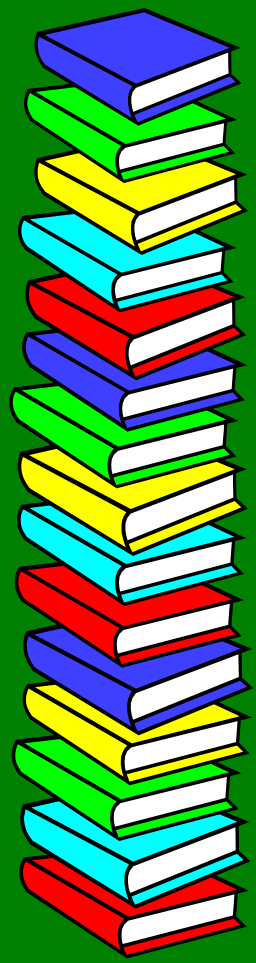

С. 69 примеры № 3 - 1 строчка

1 вариант

Примеры №3 с. 69

2 строчка

2 вариант

Примеры №3 с. 69

3 строчка

Задача №4

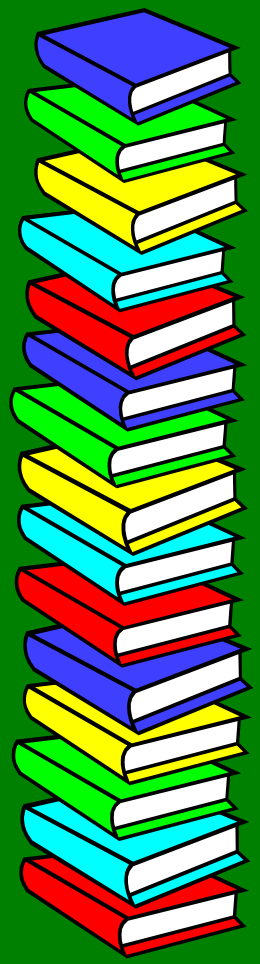

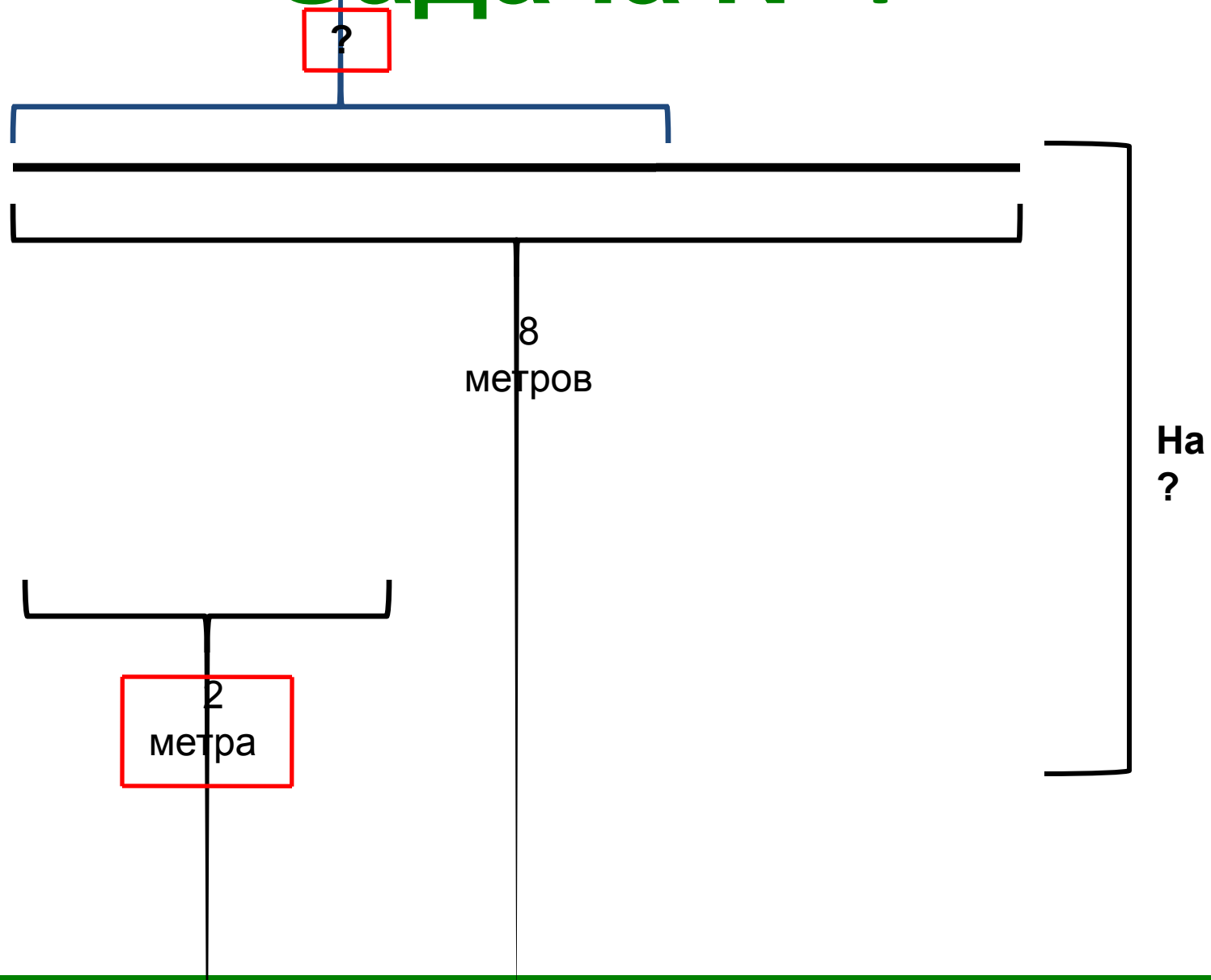

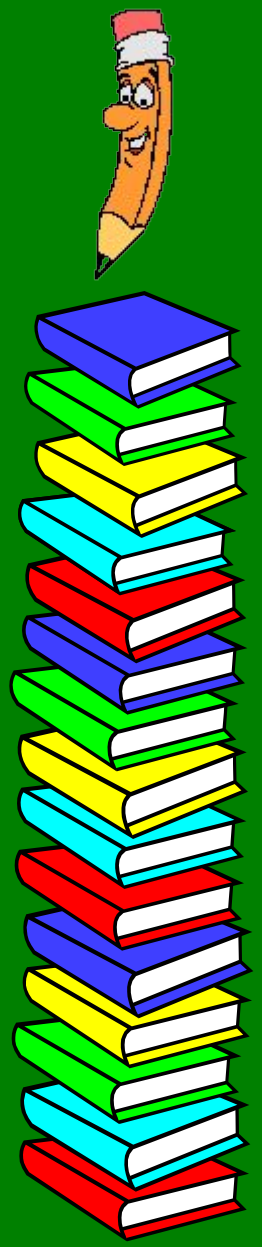

Домашнее задание

С. 69 задание на смекалку – подумать;
№ 5, № 4.