Математика · 2 класс · УМК «Гармония»

Урок №39(120)
Тест «Подготовка к усвоению табличных случаев умножения»

№ 1

Выбери сумму, которую можно заменить изведением

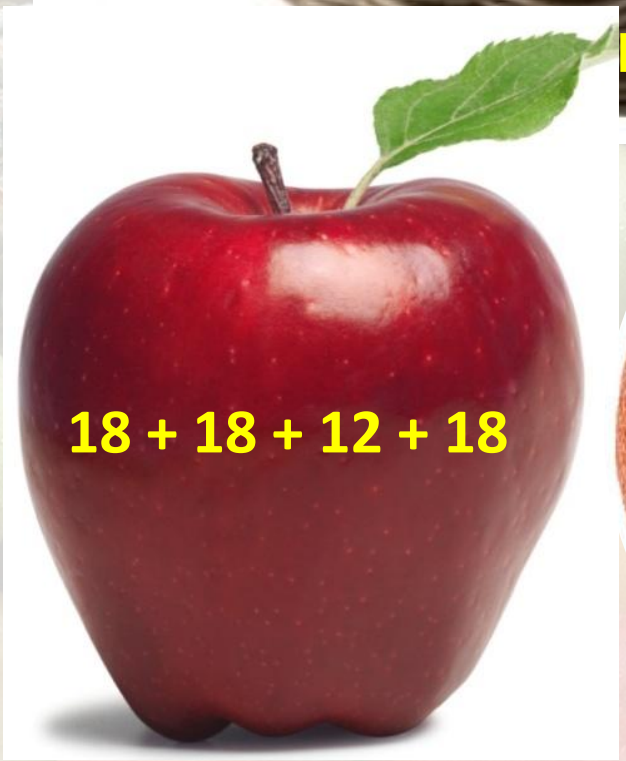

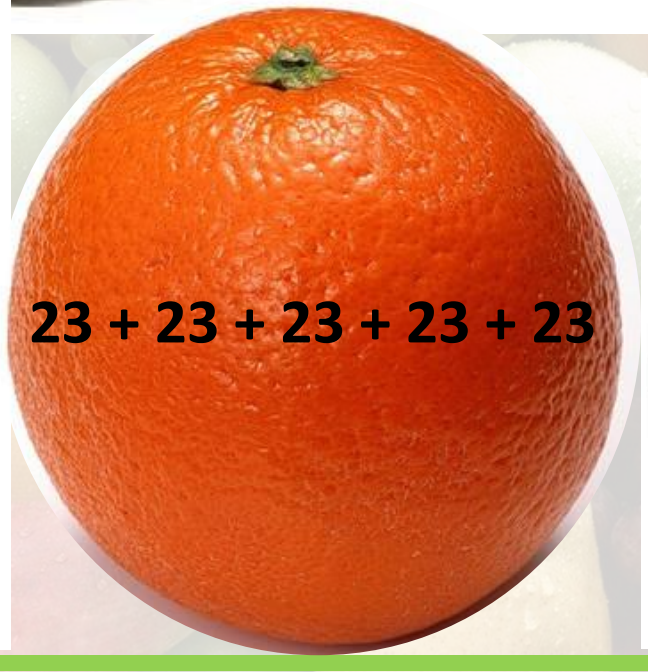

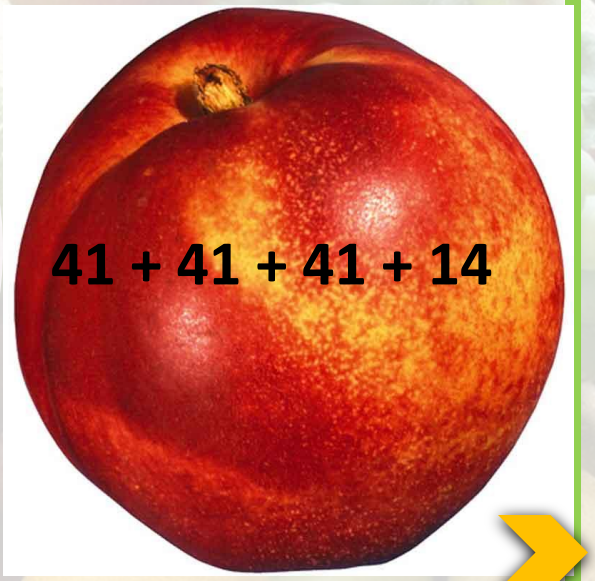

№ 2

Увеличь 13 в 3 раза. Какое число получится?

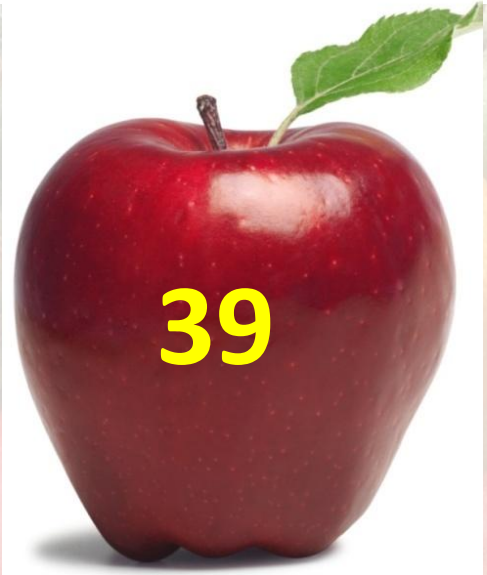

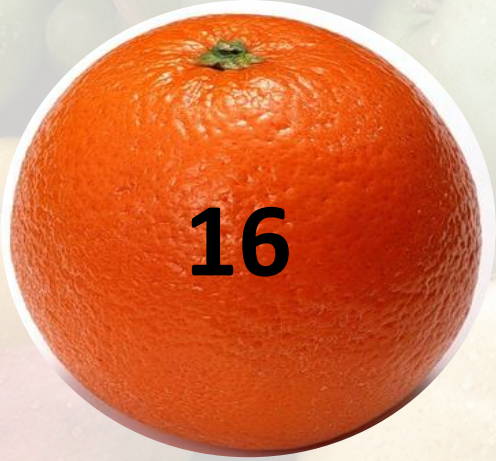

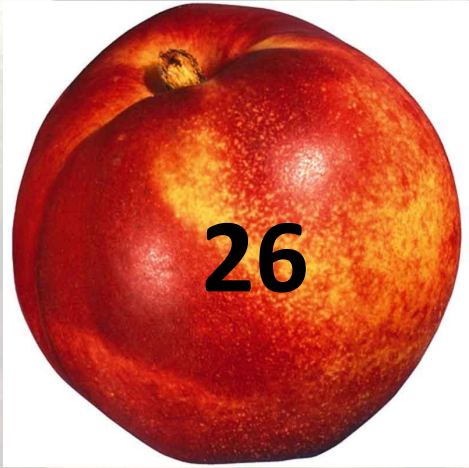

№ 3

Найди произведение чисел 20 и 4.

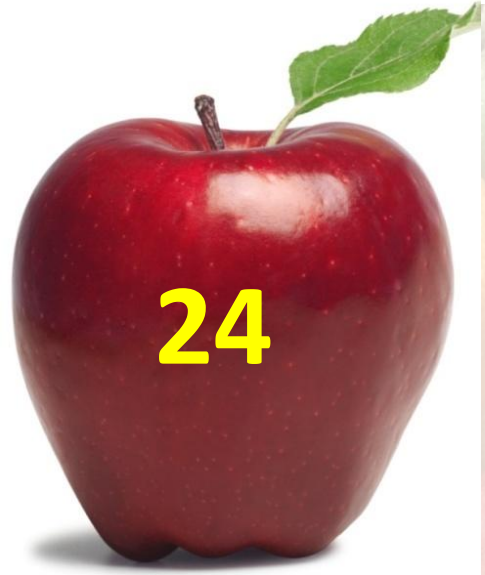

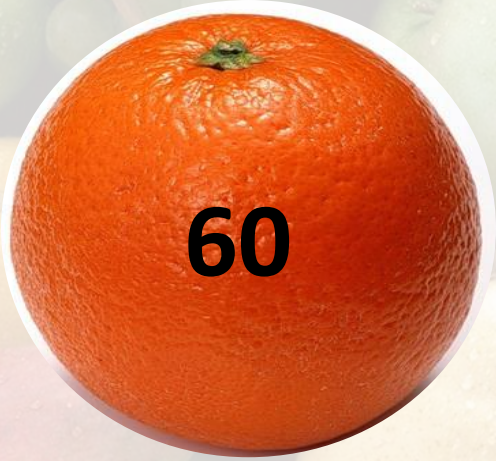

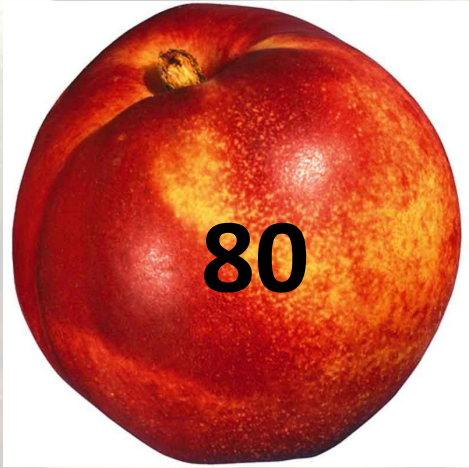

№ 4

Выбери выражение, значение которого равно нулю.

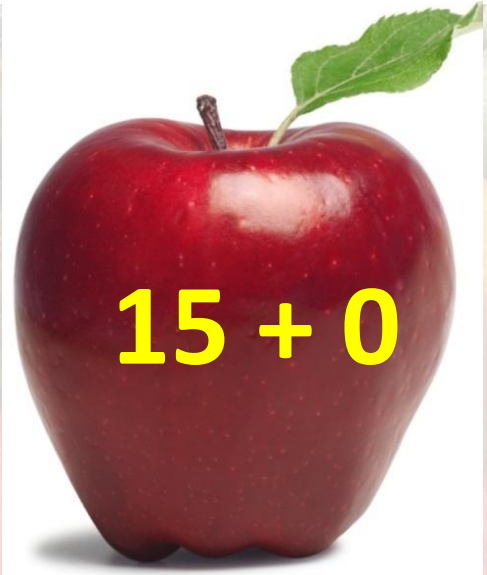

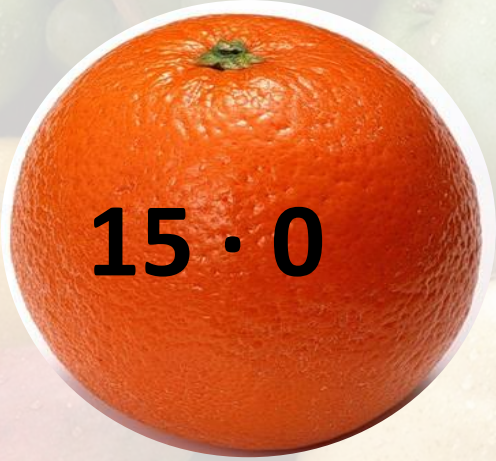

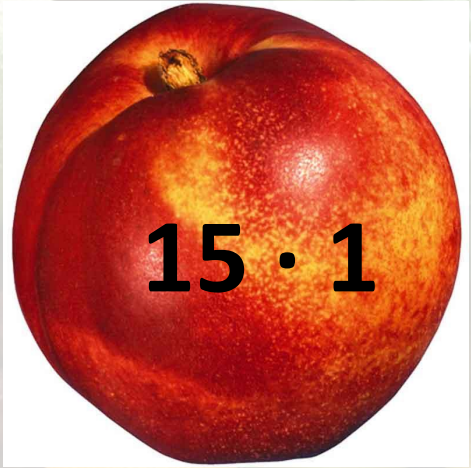

№ 5

Выбери знак, пропущенный в записи: 43 · 1 … 1 · 15

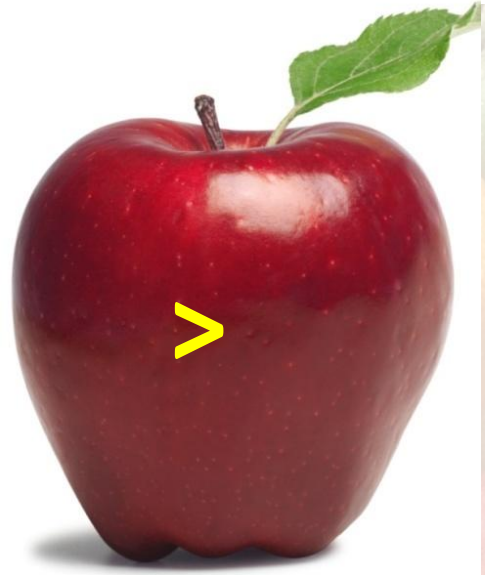

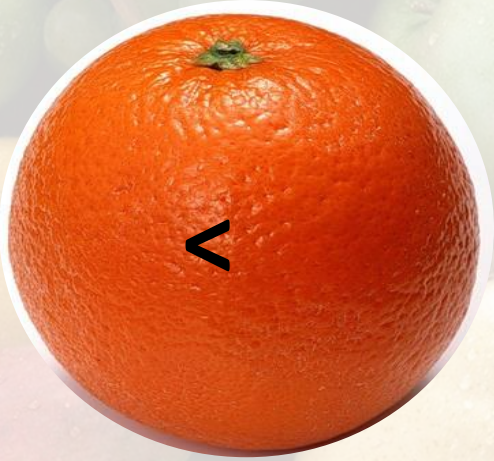

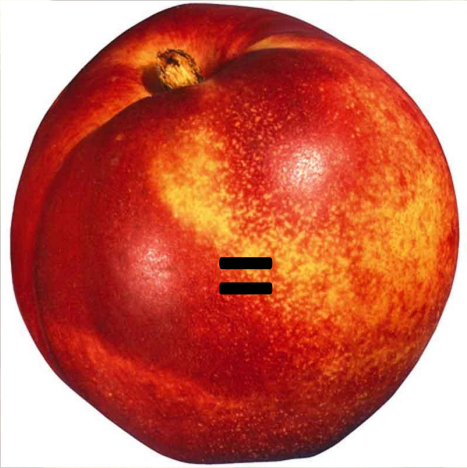

№ 6

Выбери число, пропущенное в записи: $9 \cdot 4 = 9 + 9 + 9 + \ldots$

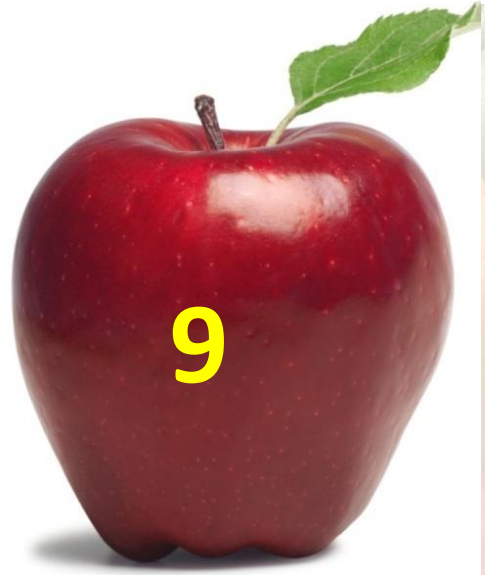

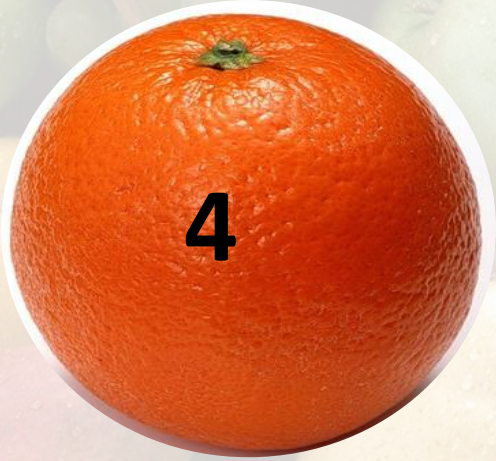

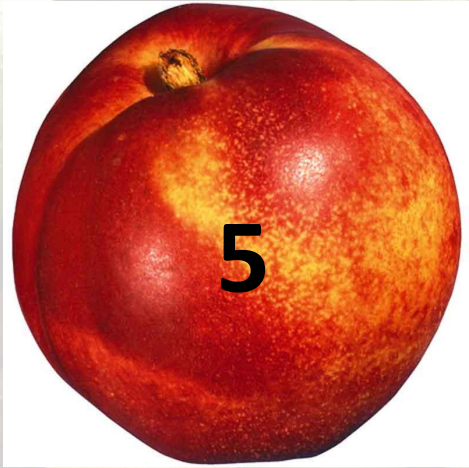

№ 7

Выбери знак арифметического действия, пропущенный в записи:

9 · 4 = 9 · 5 … 9

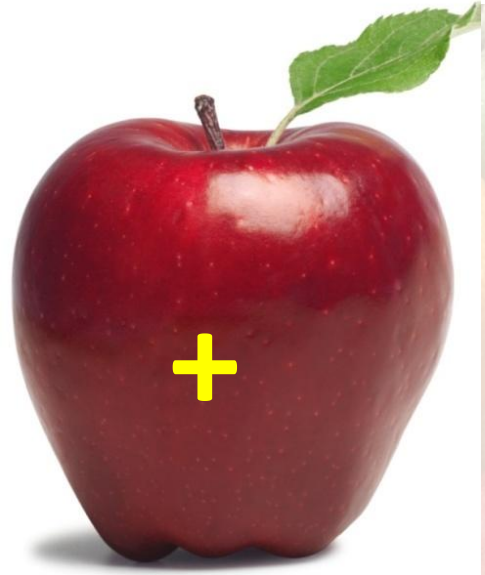

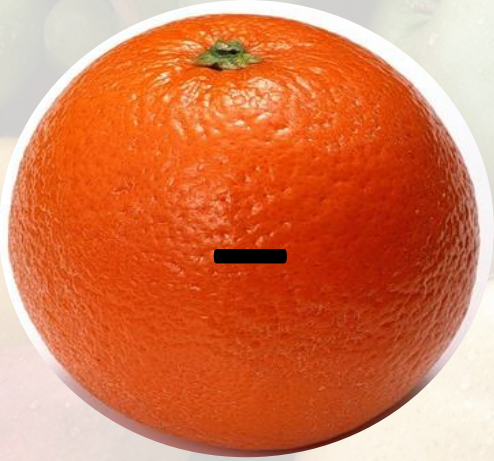

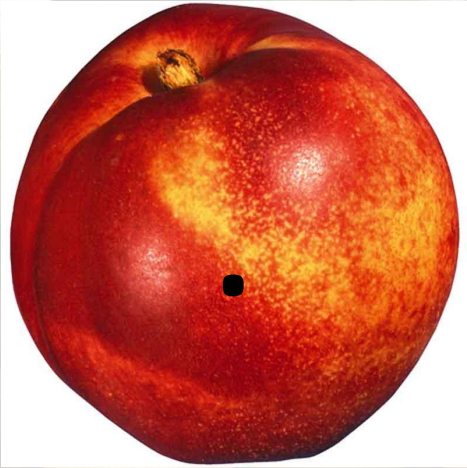

№ 8

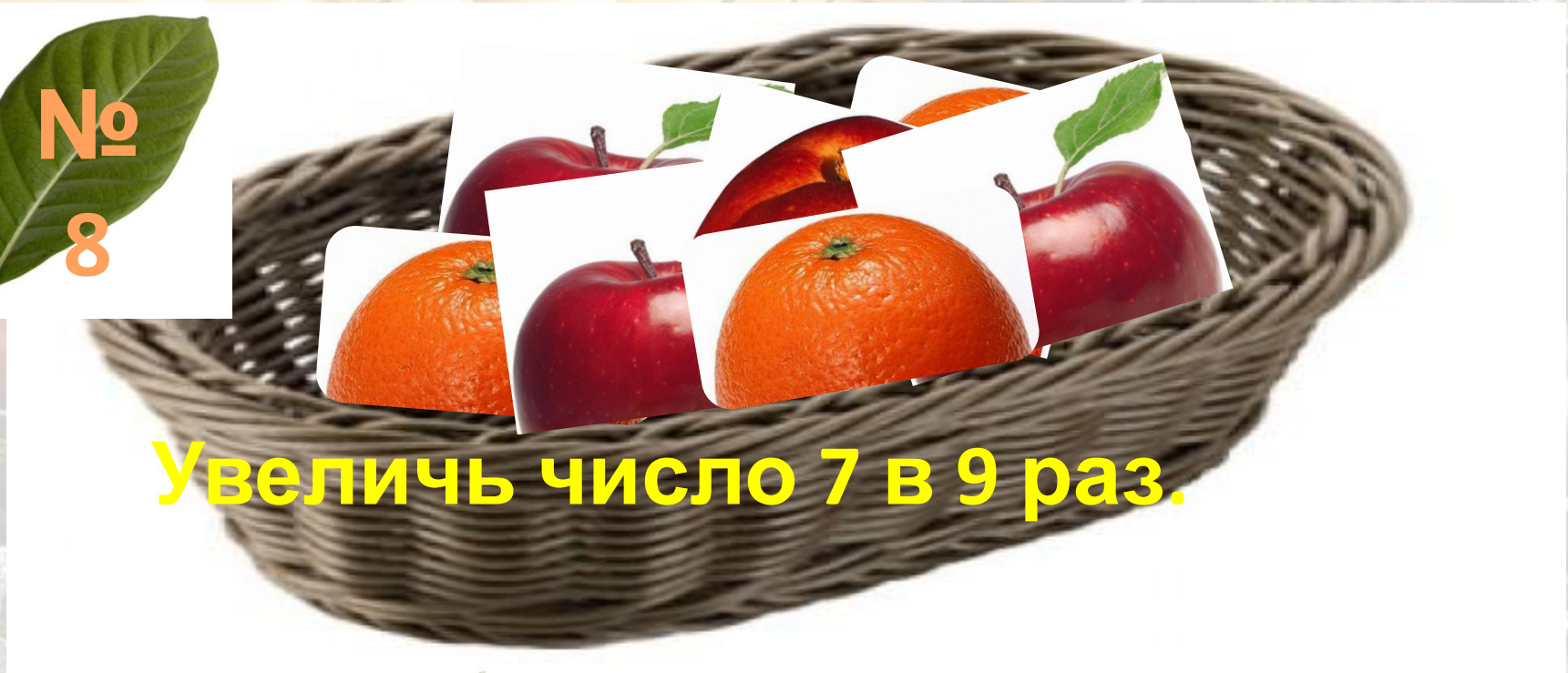

Увеличь число 7 в 9 раз.

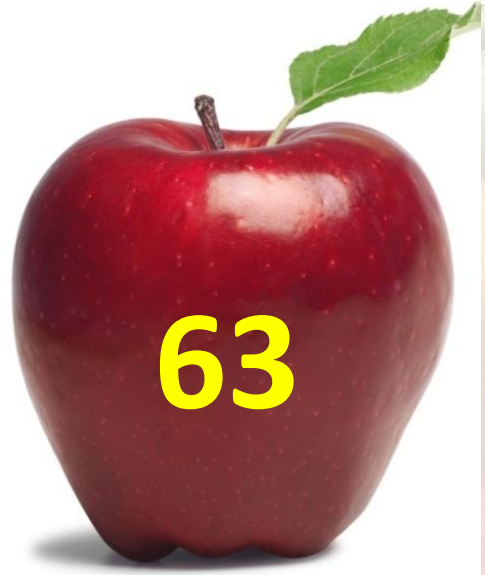

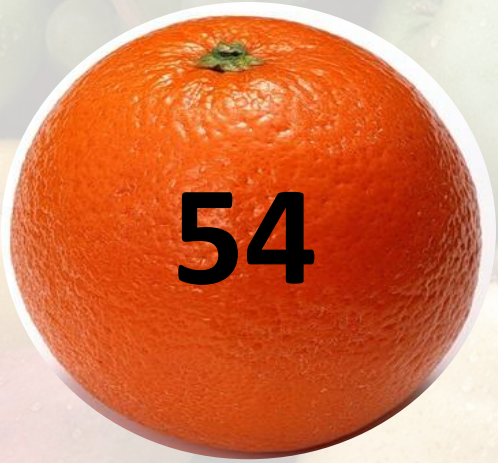

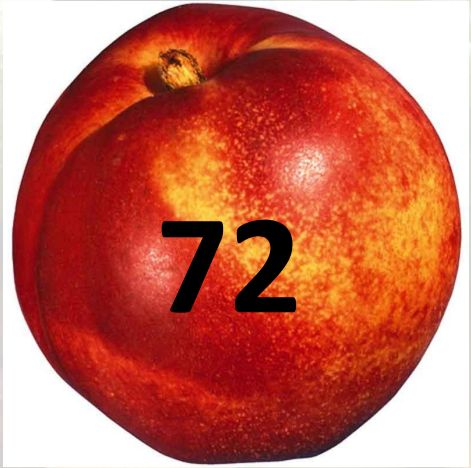

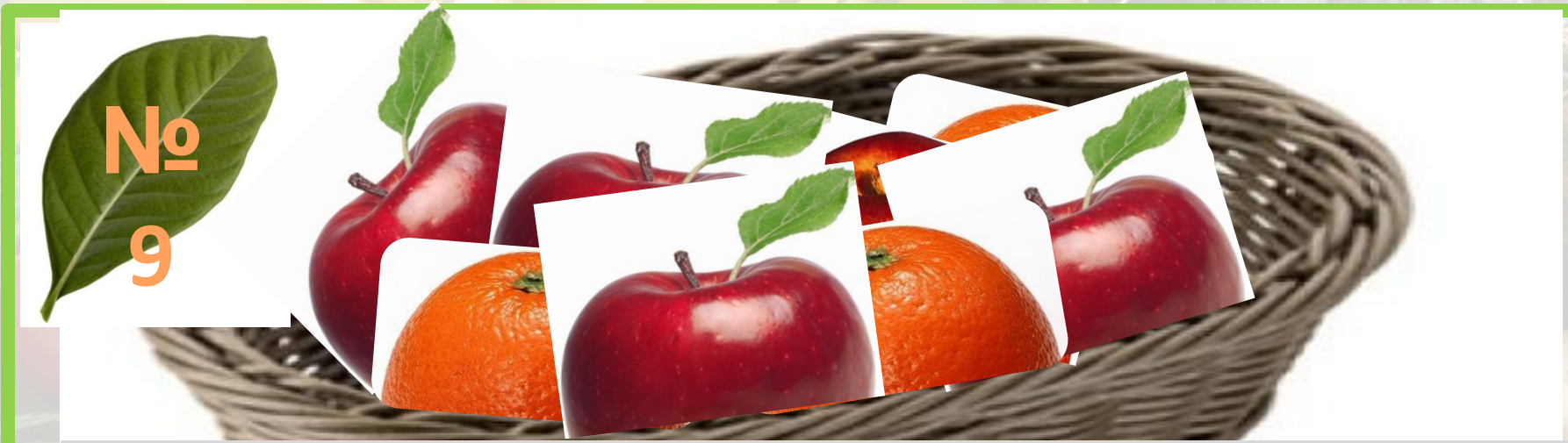

Разгадай правило, по которому составлен ряд чисел: 9, 18, 27, 36, 45, … . Выбери число , которым нужно продолжить этот ряд.

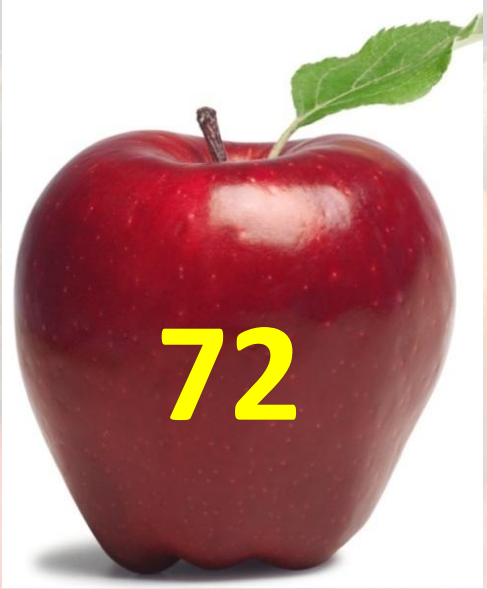

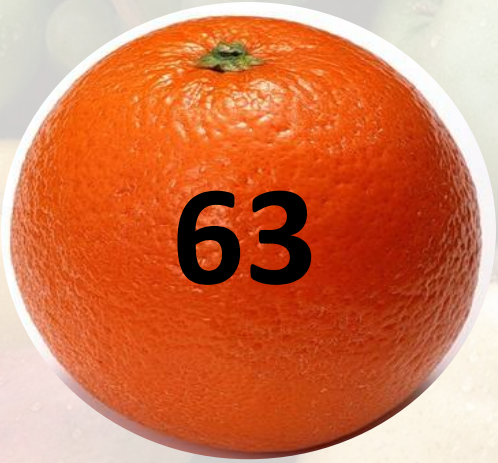

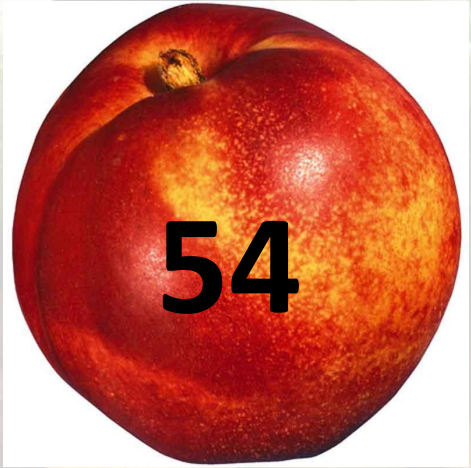

№10

Выбери значение выражения: 9 · 5 - 5

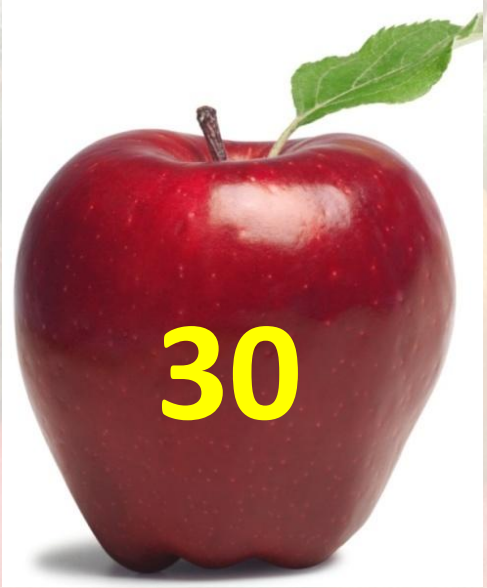

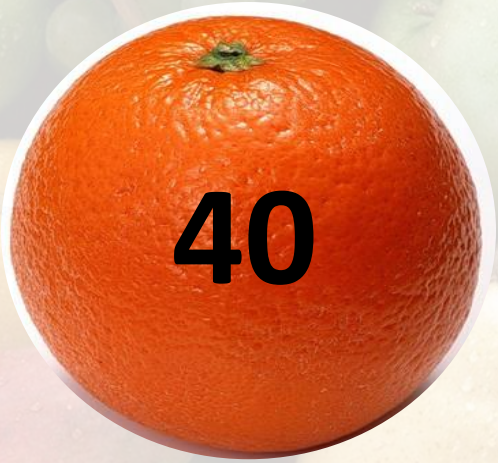

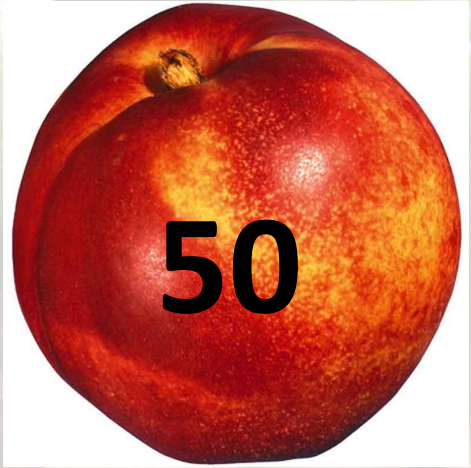

Молодцы!

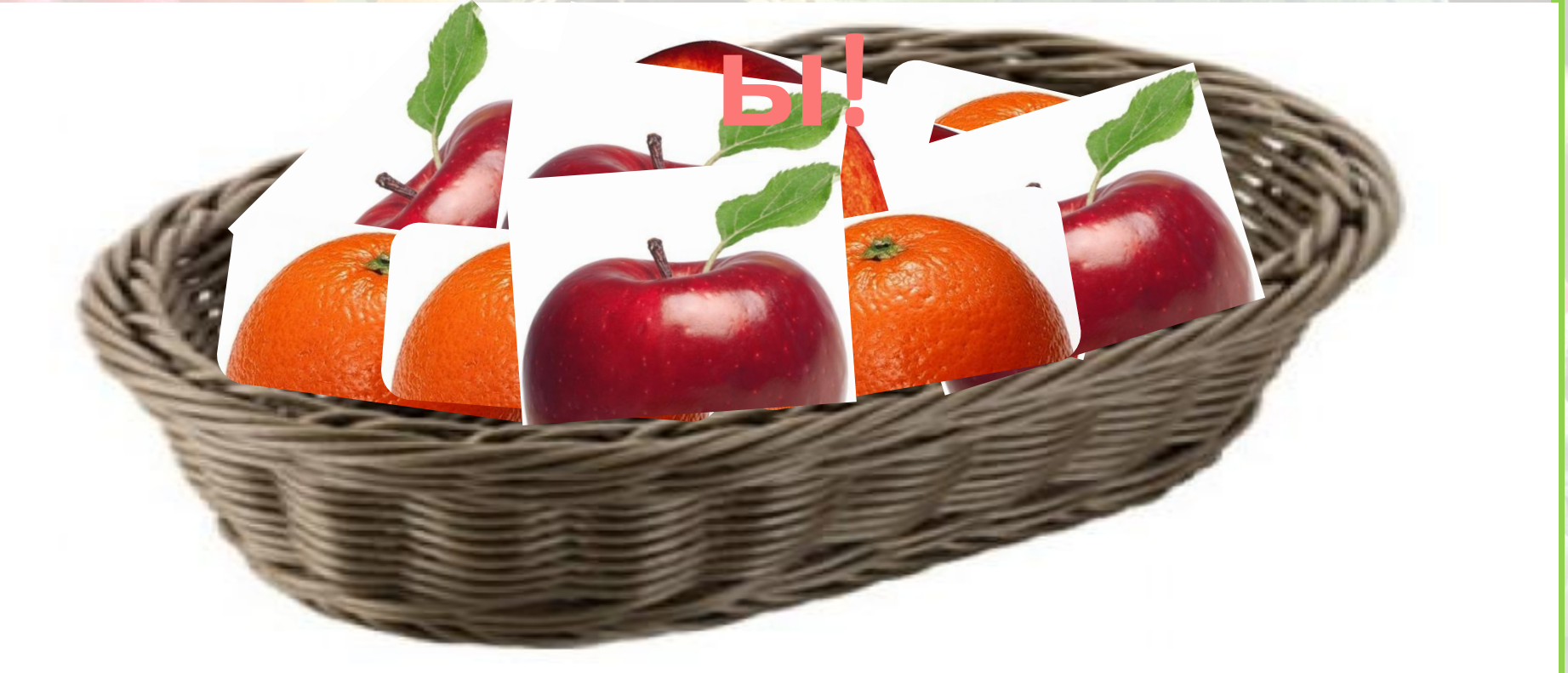