Отрезок. Прямая. Луч.

Лебедева Екатерина Александровна

учитель математики

ГБОУ лицей № 389 «ЦЭО» Кировского района

Санкт-Петербурга

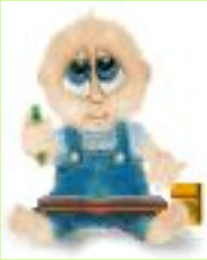

Устный счёт.

1.

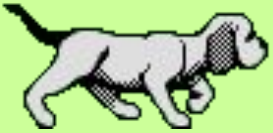

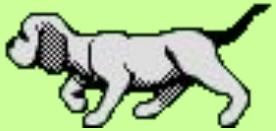

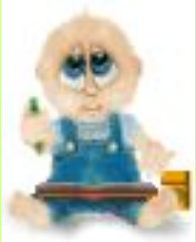

Прочитайте числа:

180 000 509

300 001 700

608 600 005 003

2.

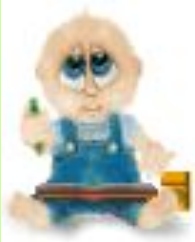

Какое число нужно вписать в последнюю клетку?

63 → :9 → 7 → +23 → 30 → :6 → 5 → •7 → 35 → +15 → 50

42 → :7 → 6 → •9 → 54 → +6 → 60 → :10 → 6 → +24 → 30

3. Выразите в дециметрах:

50 см = 5 дм

67 м = 670 дм

230 см = 23 дм

800 м = 8000 дм

4.

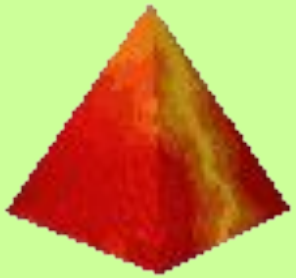

Выразите в метрах:

600 см = 6 м

2 км = 2000 м

30 дм = 3 м

12000 мм = 12 м

ЗАПОМНИ !

1 см = 10 мм

1 дм = 10 см

1 м = 10 дм = 100 см

1 км = 1000 м

Отрезок.

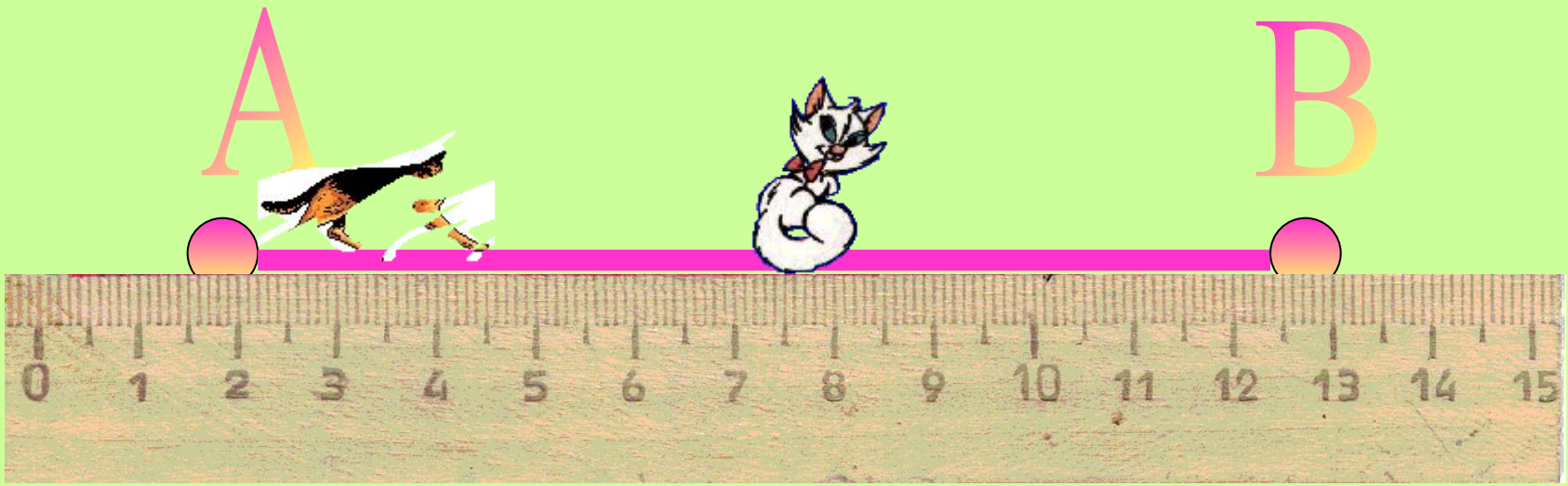

Отрезок AB

?

С К

Сколько есть отрезков соединяющих точки С и К ?

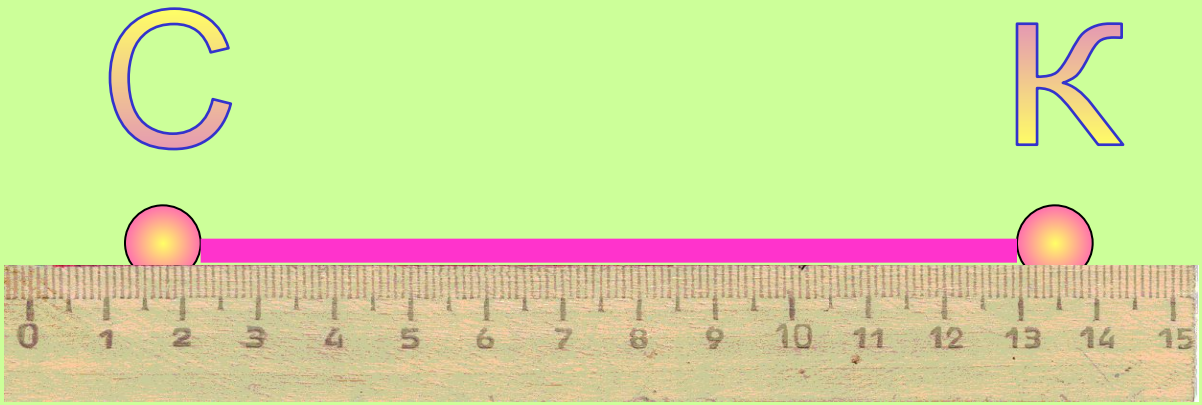

Любые две точки можно соединить только одним отрезком.

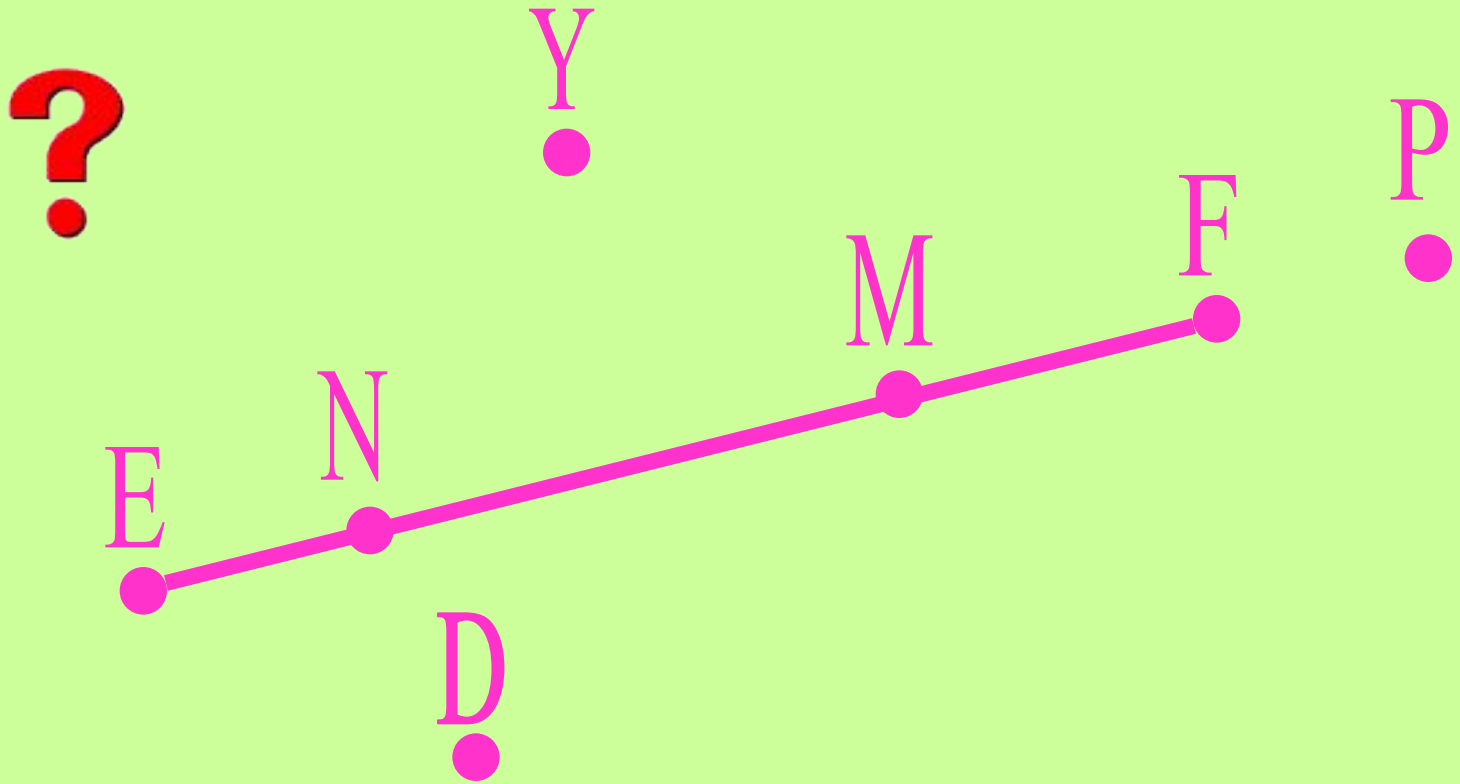

Какие точки лежат на отрезке EF?

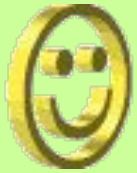

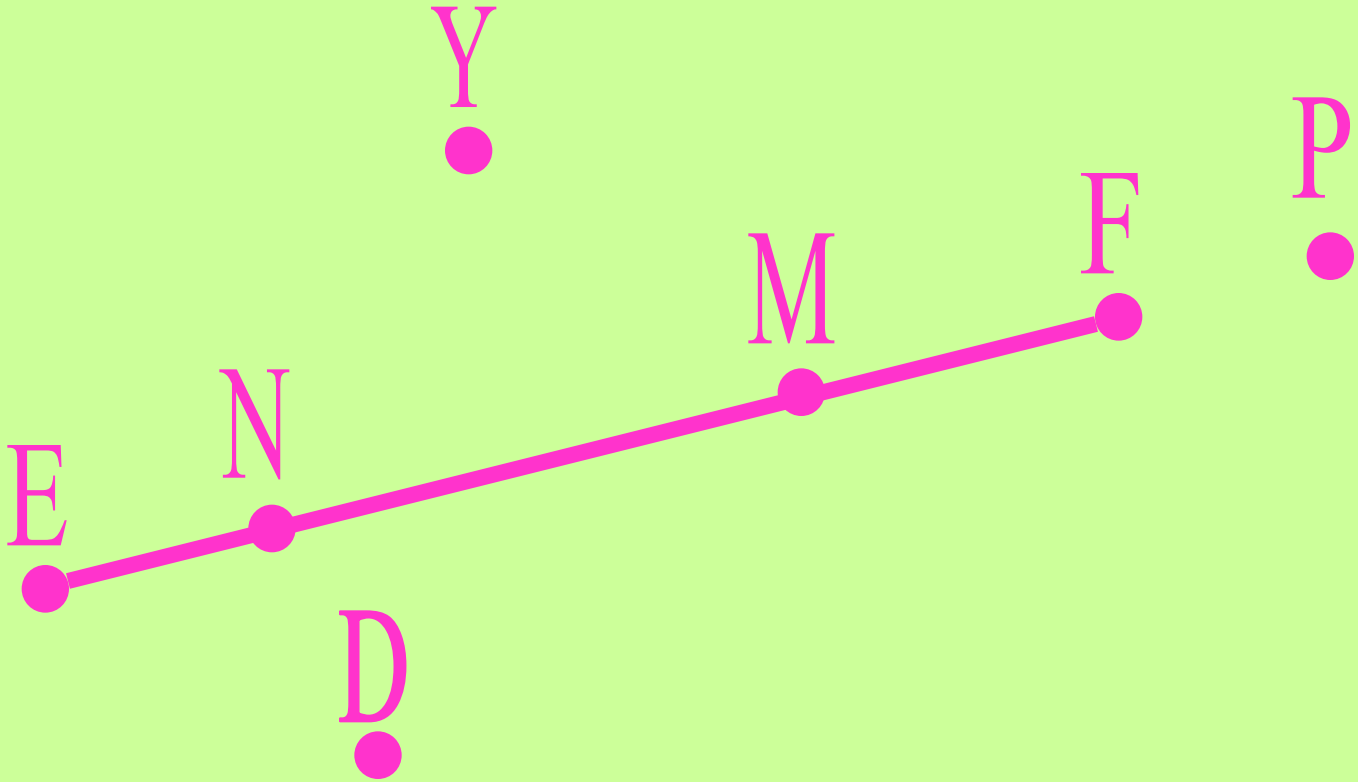

Точки N,M, E, F лежат на отрезке EF.

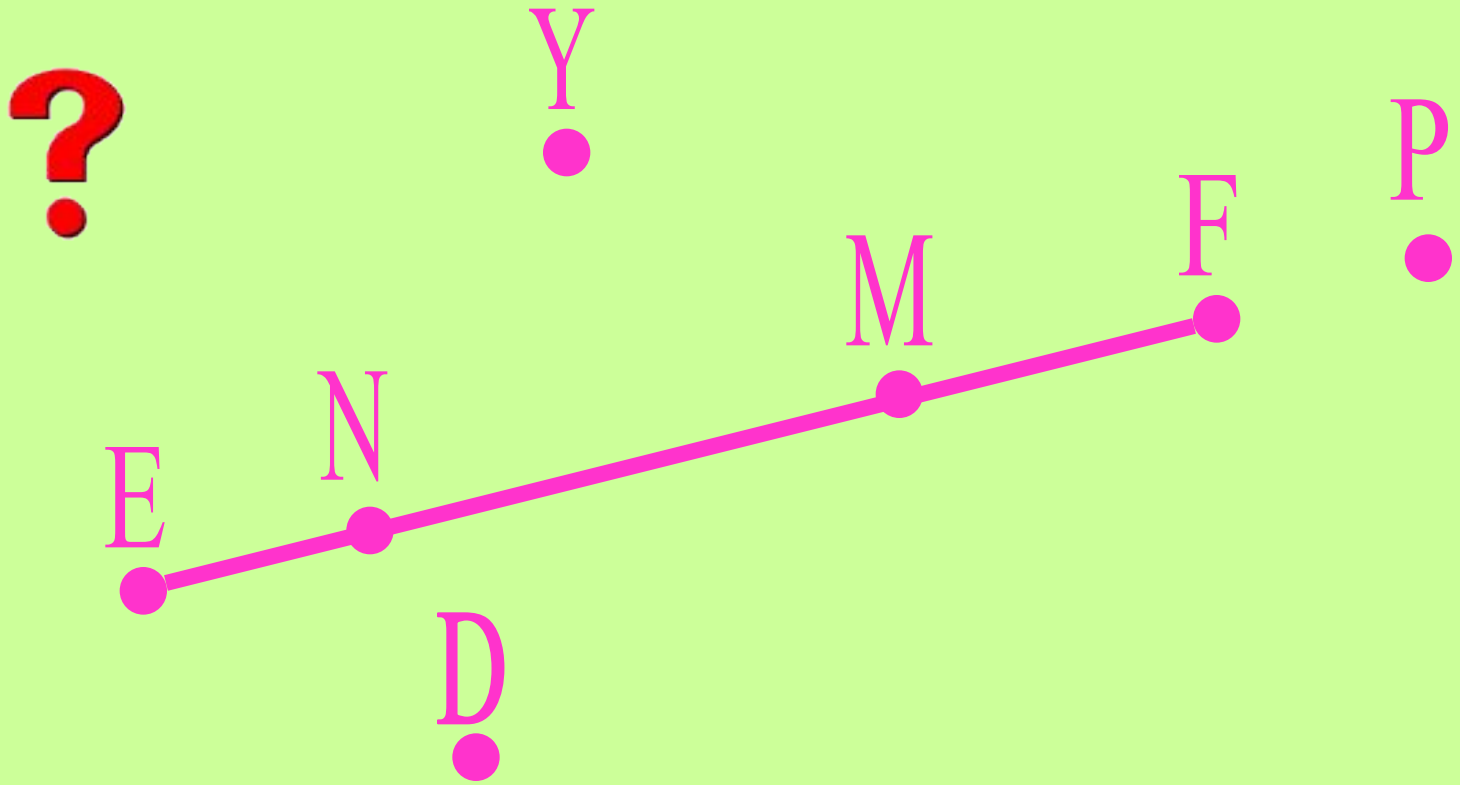

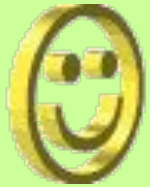

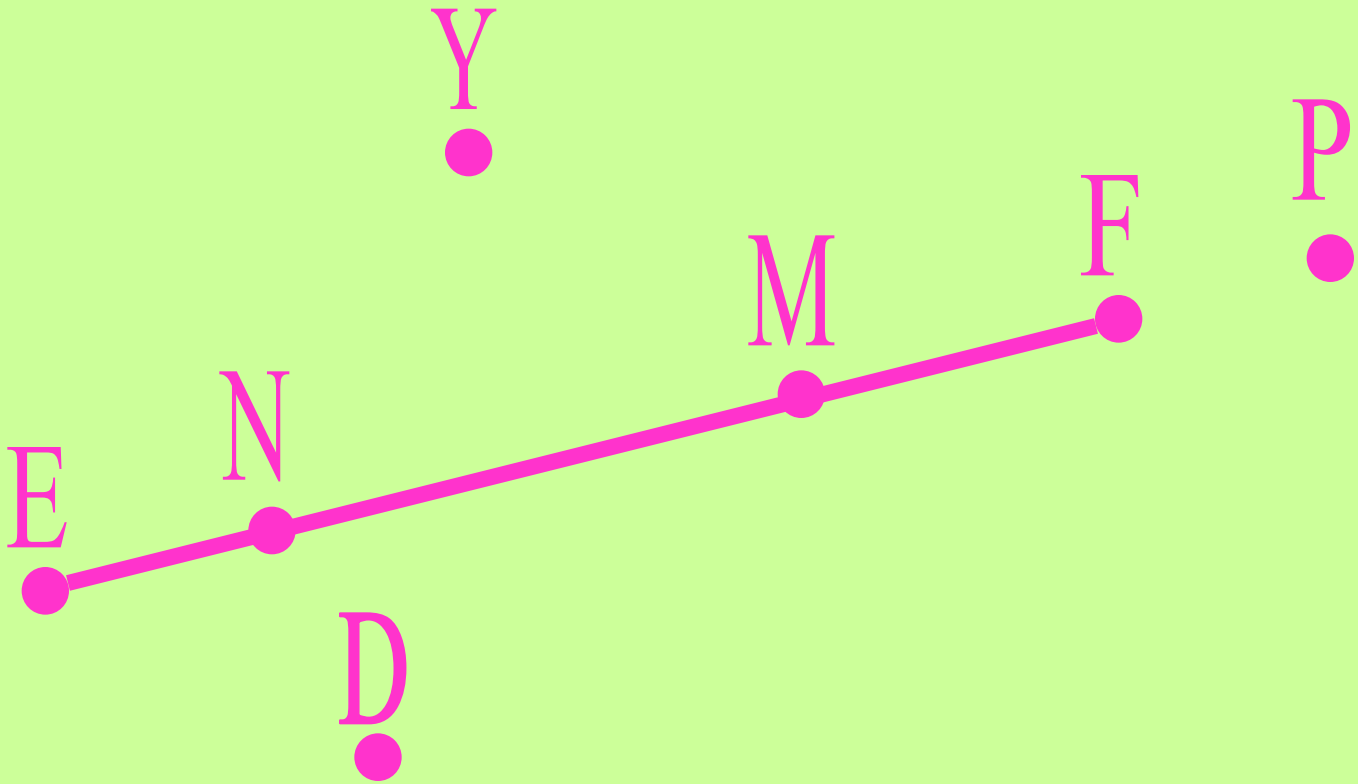

Какие точки
не лежат
на отрезке EF?

Точки Y, D, P
не лежат
на отрезке EF.

Прямая.

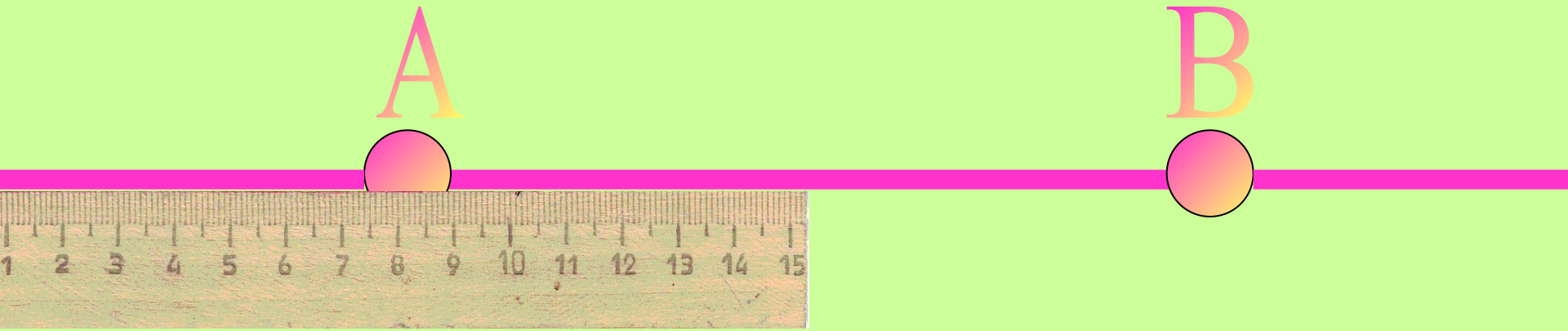

Прямая AB

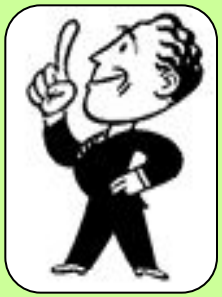

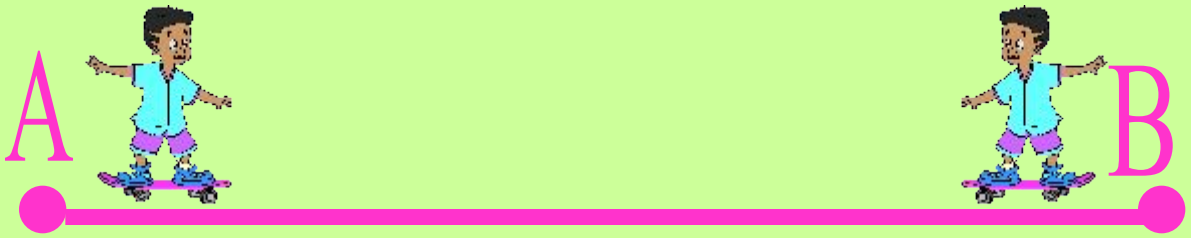

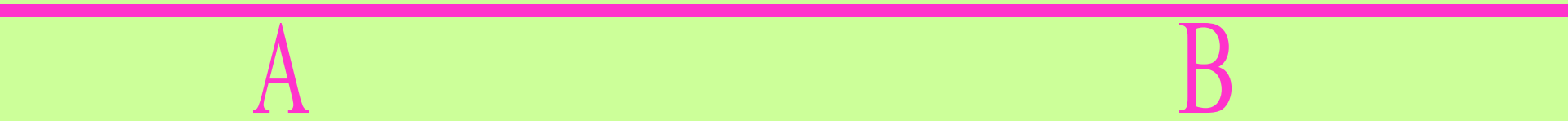

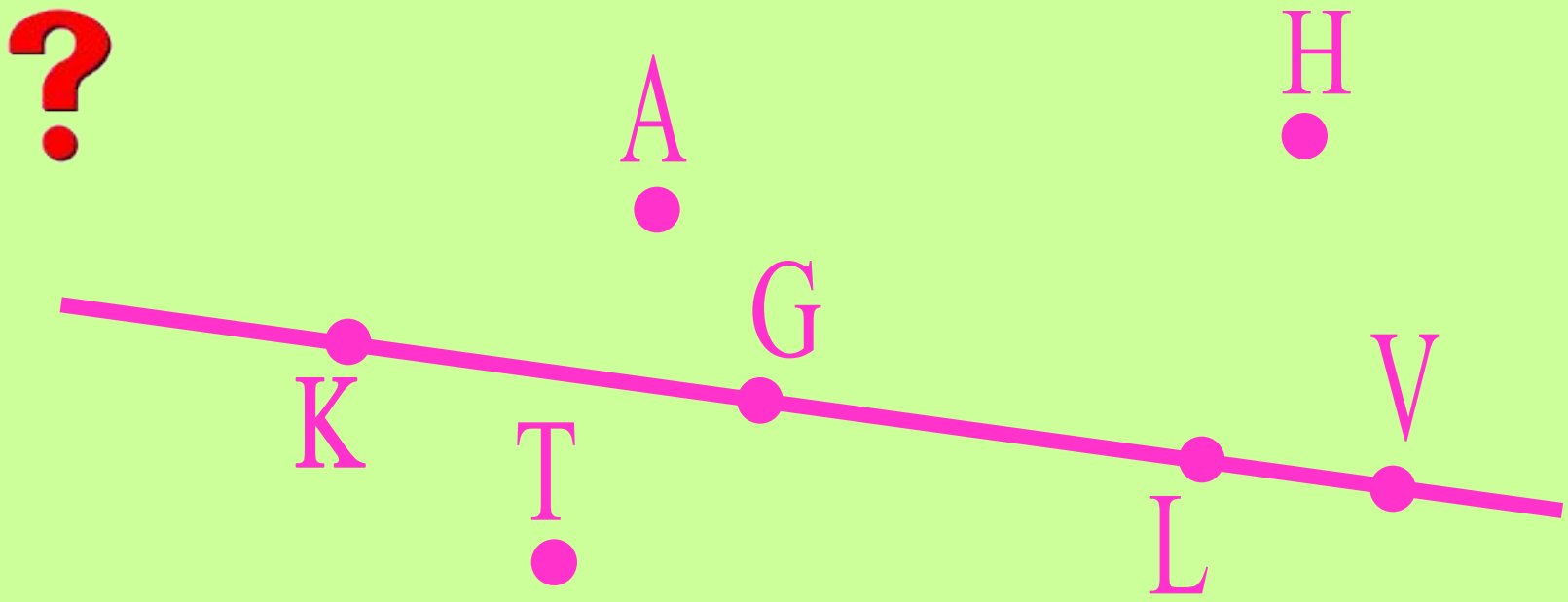

Прямая не имеет концов.
Она неограниченно продолжается
в обе стороны.

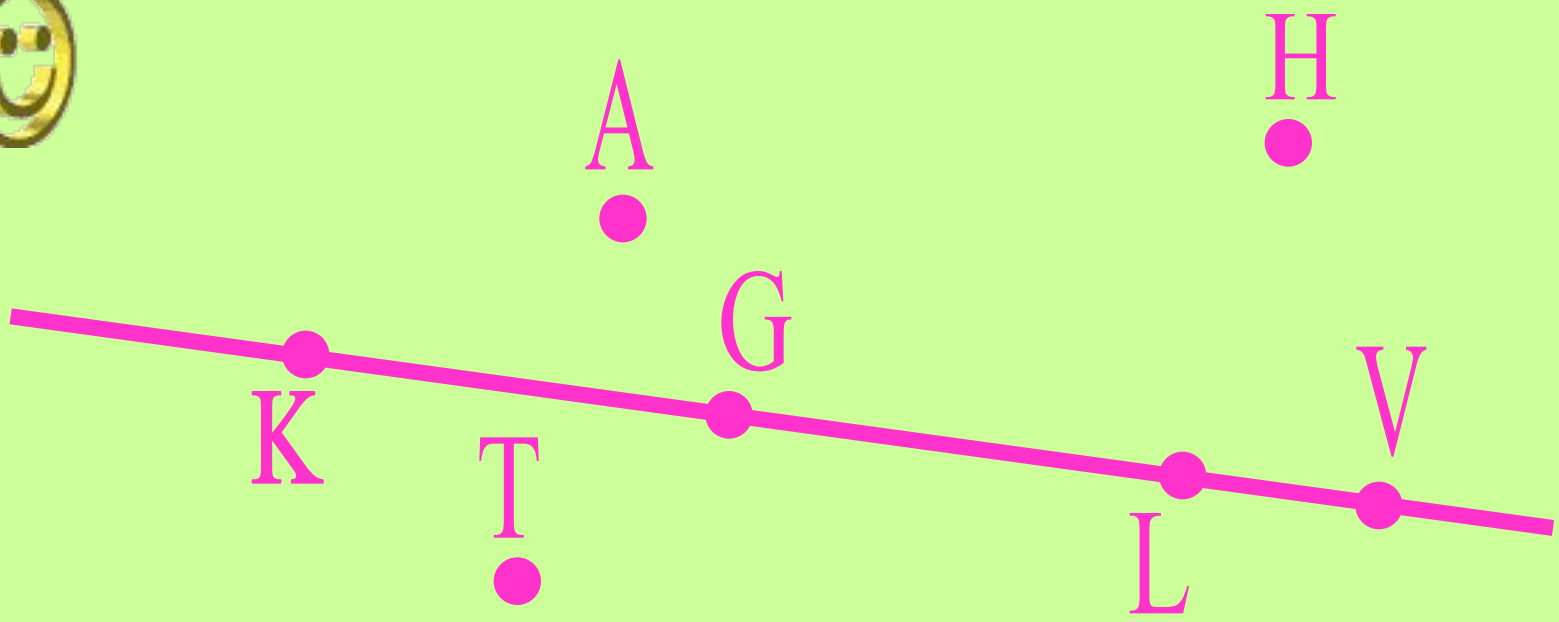

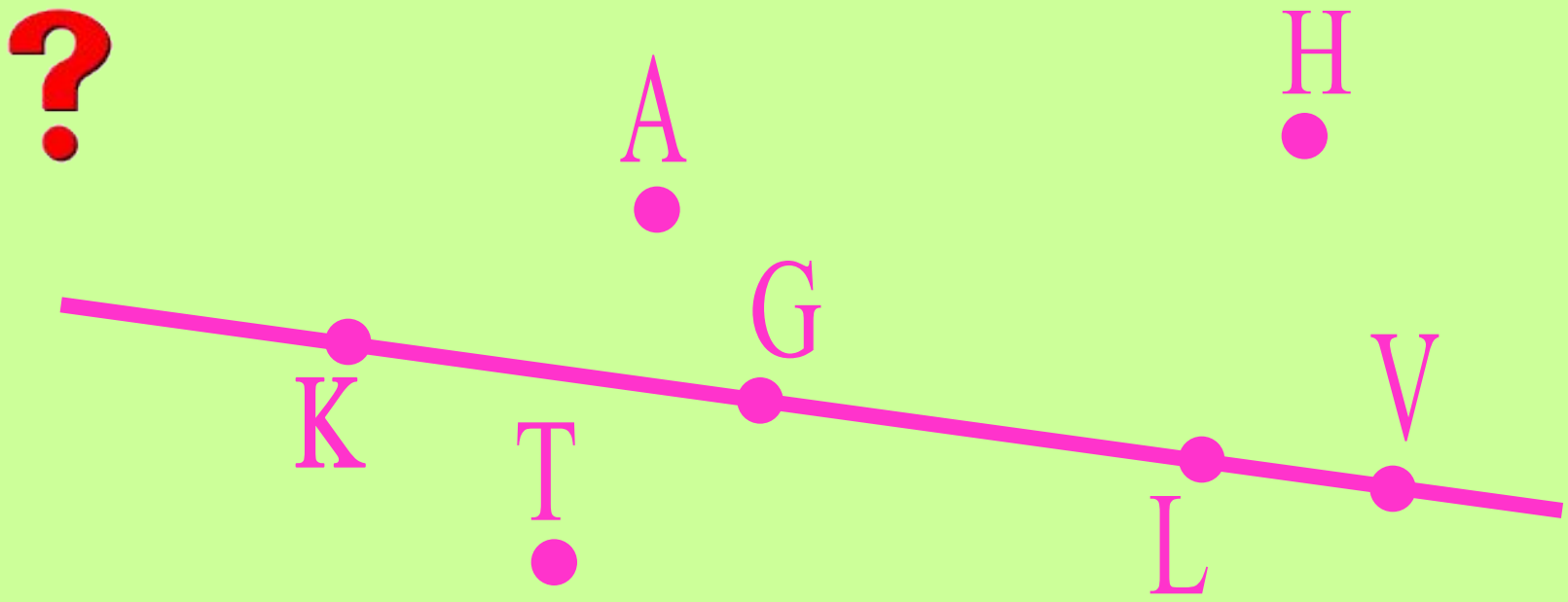

Какие из точек лежат на отрезке KL и на прямой KL?

Точки K, L, G лежат
на отрезке KL и на прямой KL.

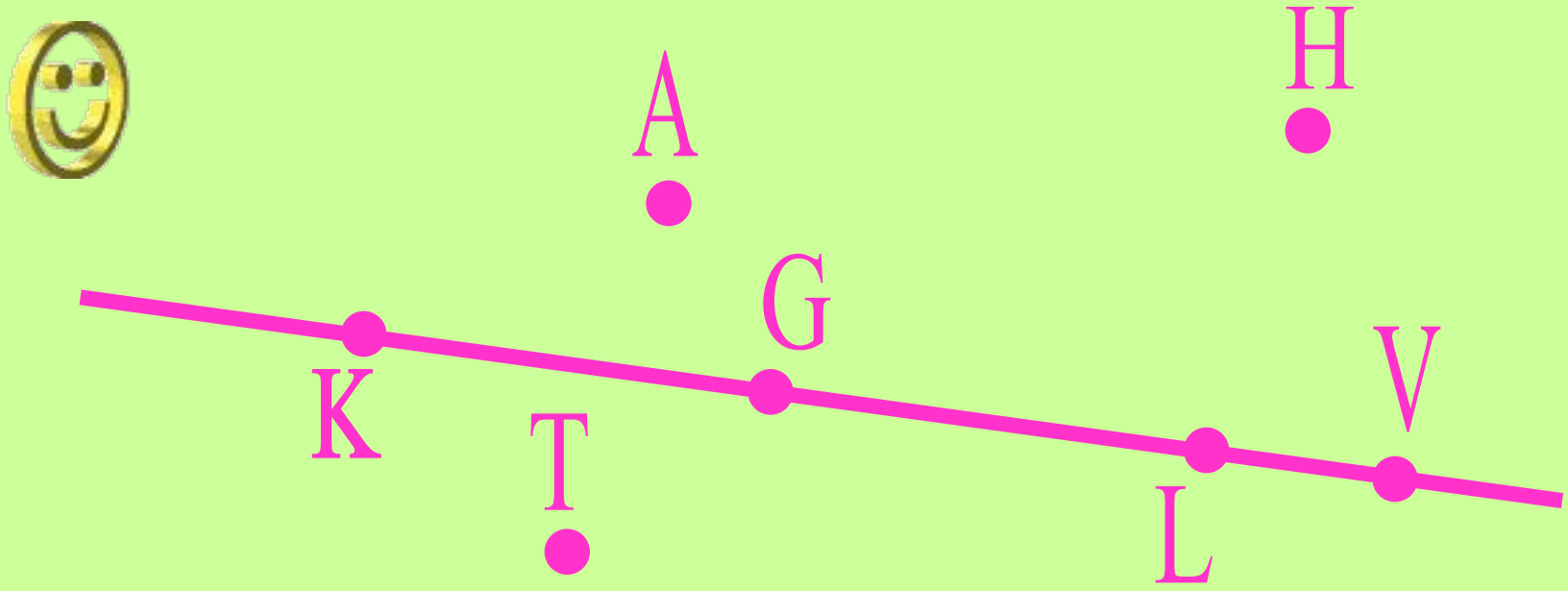

Какие точки
лежат на прямой KL и
не лежат на отрезке KL?

Точка V лежит на прямой KL и не лежит на отрезке KL.

Луч.

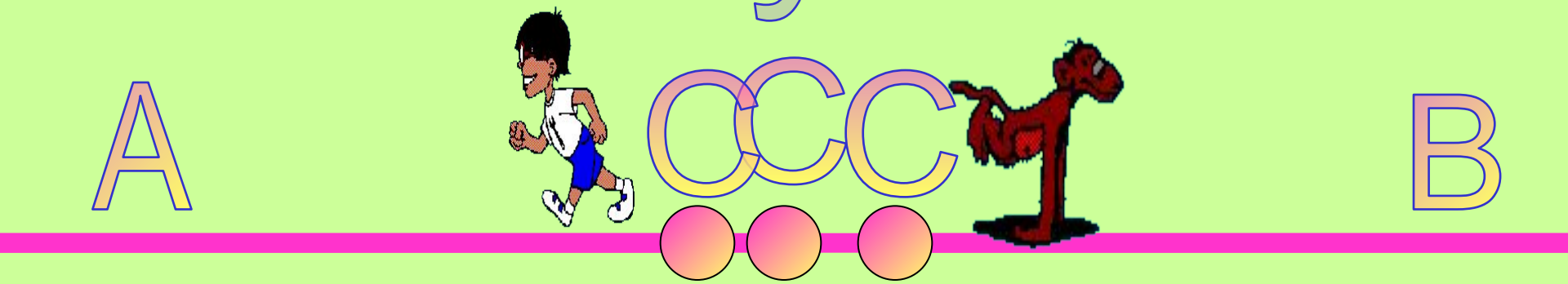

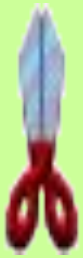

Луч CA

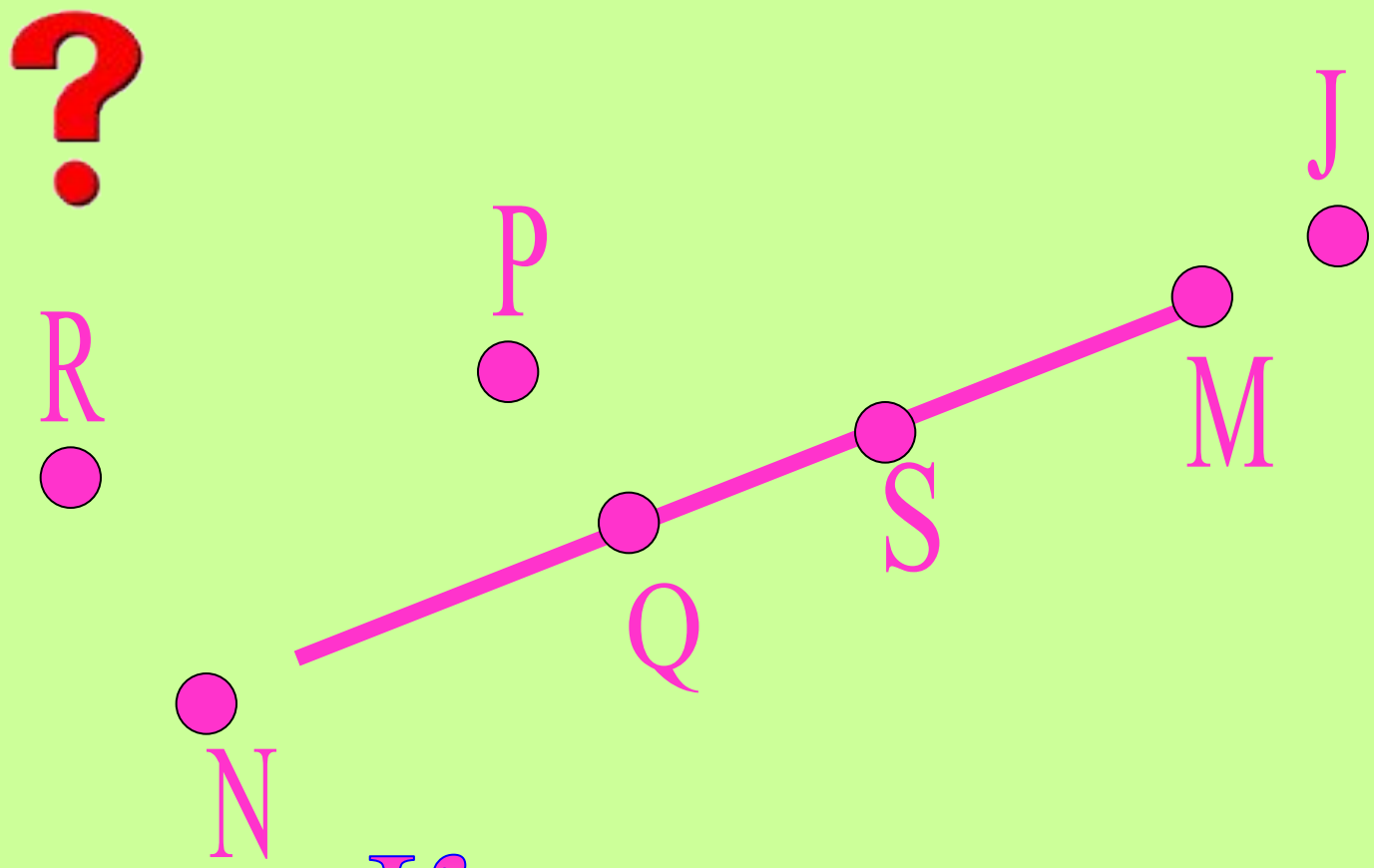

Луч CB

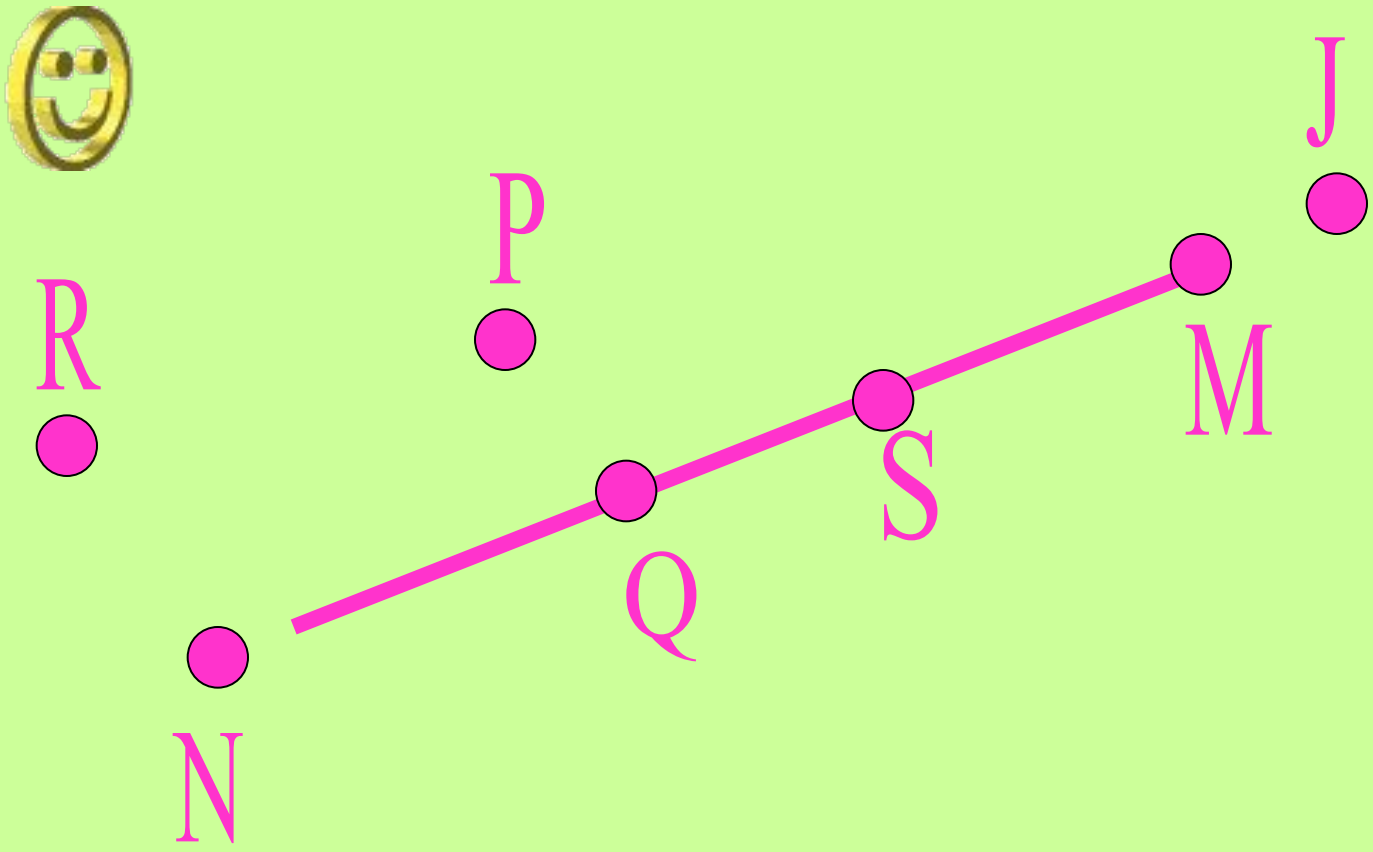

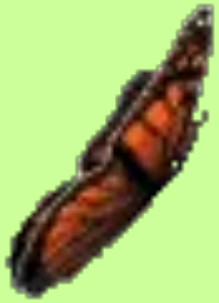

Какие из точек лежат на луче MN?

Точки M, N, S,Q
лежат на луче MN.

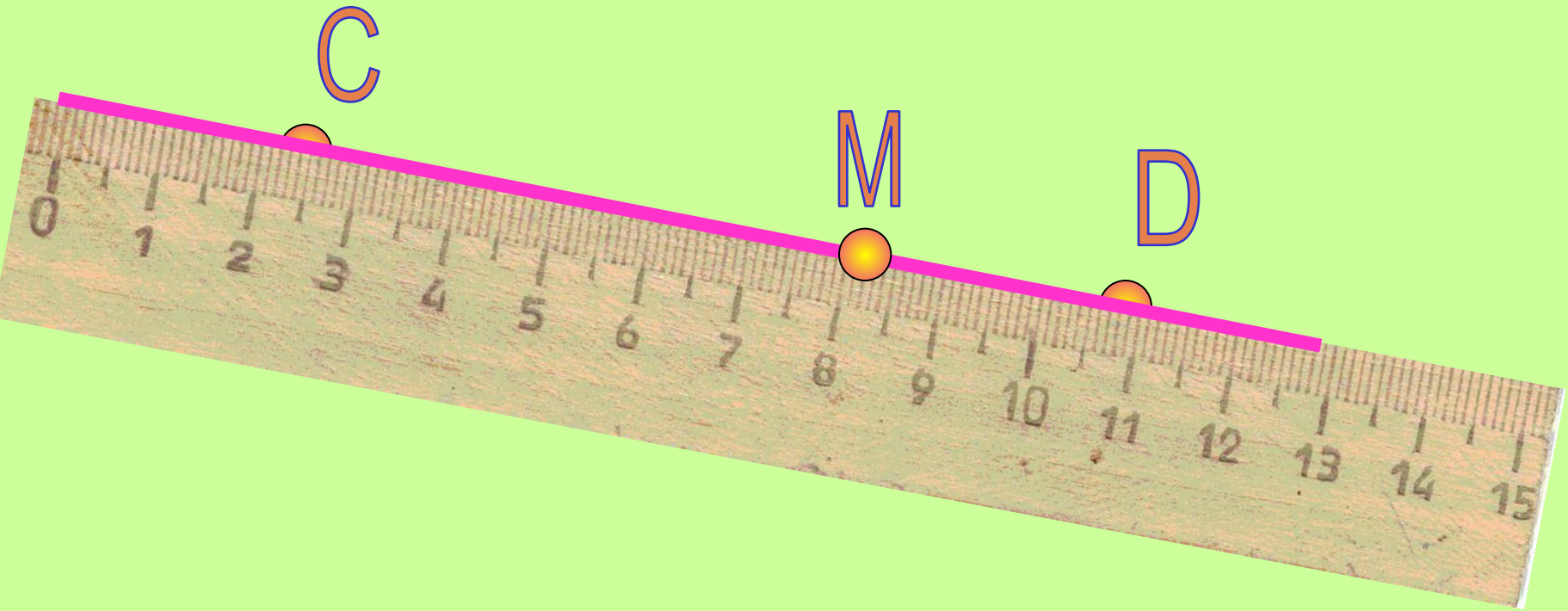

Отметьте в тетради точки C и D и проведите прямую CD. Отметьте на отрезке CD точку M.

Решение:

Ответь на вопрос:

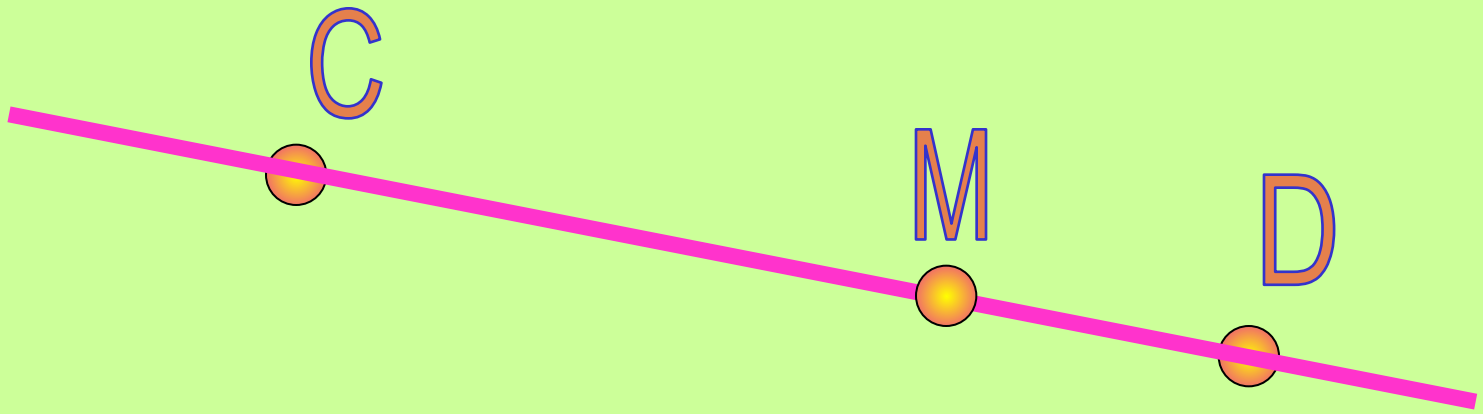

Лежит ли точка M на прямой CD?

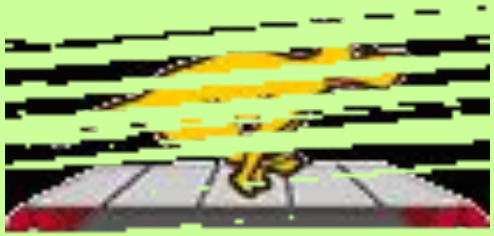

Отметьте точки А и В на расстоянии 2 см друг от друга. Проведите через эти точки прямую и отложите на ней отрезок АС длиной 5 см так, чтобы В и С были по разные стороны от точки А.

Решение:

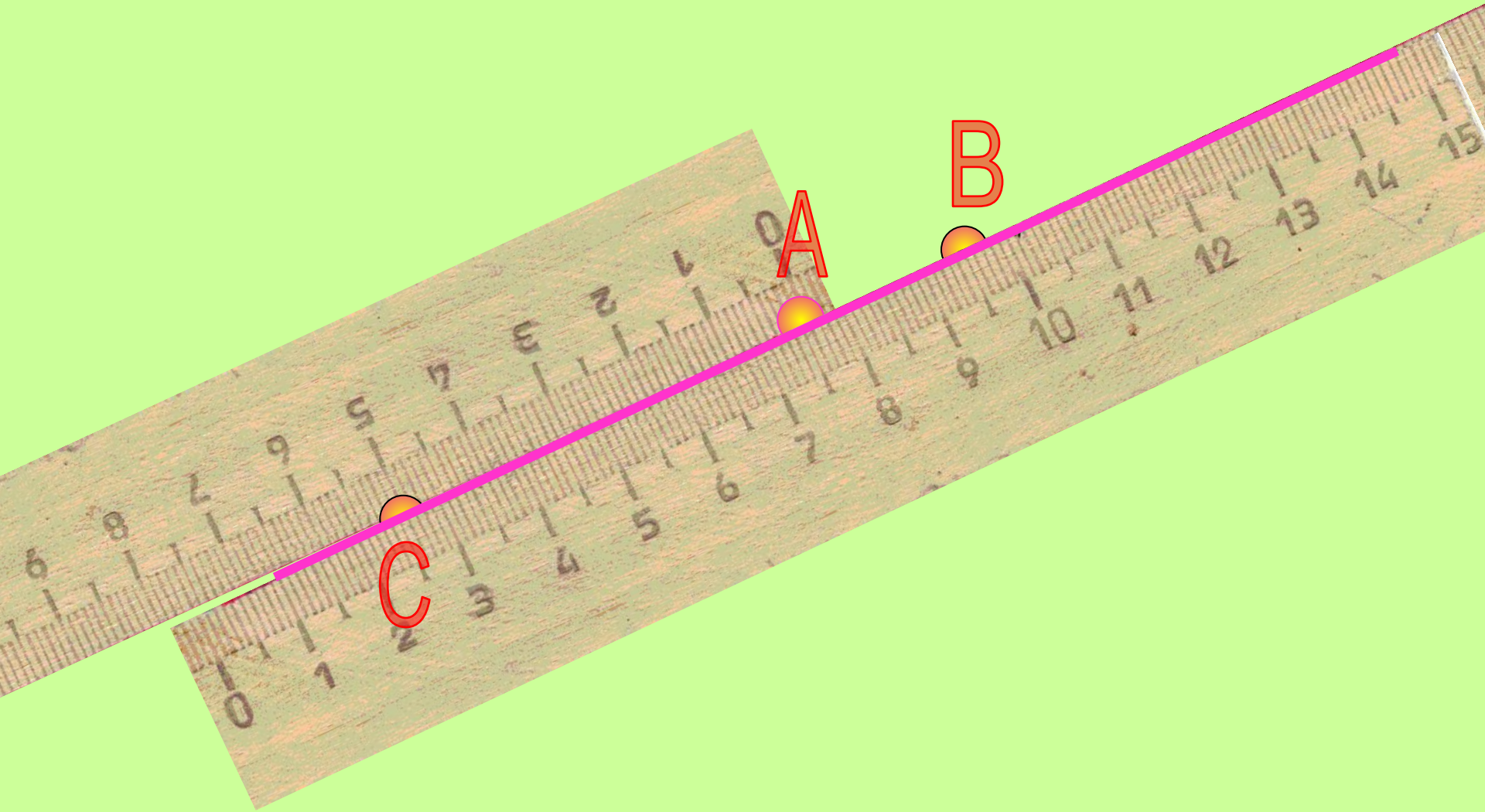

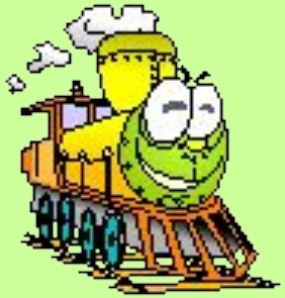

Задача

Путь от одной станции до другой товарный поезд прошёл за 9 ч, а пассажирский - за 6 ч.Найдите скорость пассажирского поезда, если скорость товарного поезда равна 40 км/ч.

Решение:

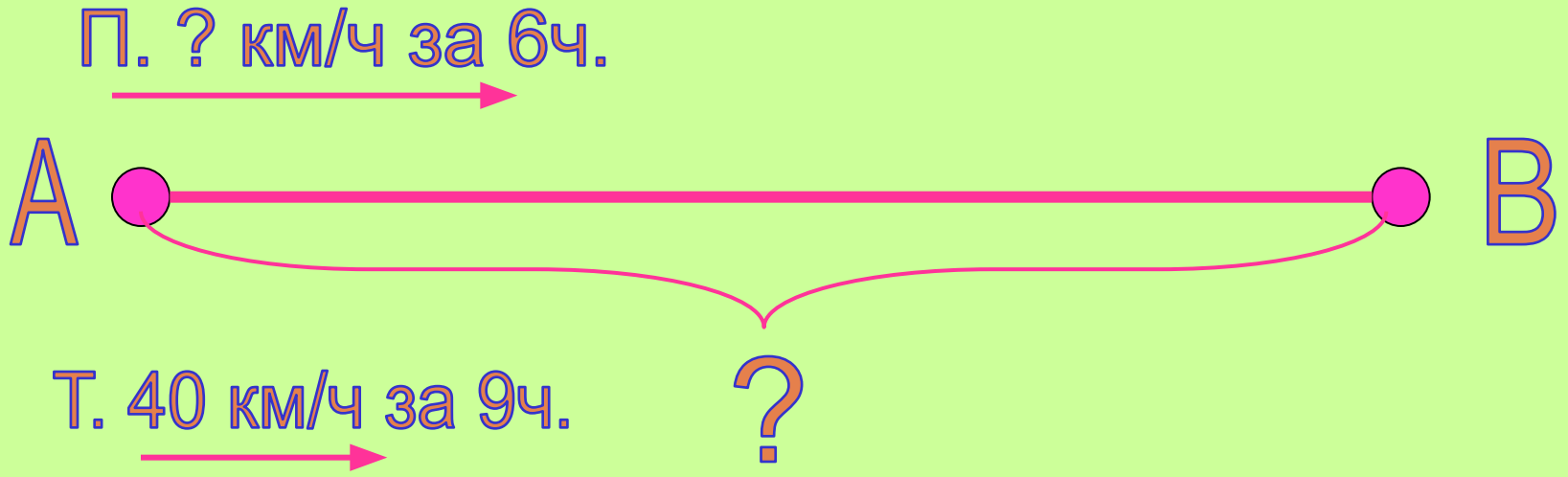

0 (км)-расстояние между городами

0 (км/ч)

Ответ: 60 км/ч скорость пассажирского поезда.

Выполните действия:

8277:(3204:36)= 93

```
 3204 |36
 288  |89
  324
  324
    0
```

```
 8277 |89
 801  |93
  267
  267
    0
```

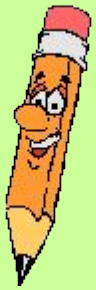

Домашнее задание:

п.3 стр. 16 читать

№ 101, № 105, № 106 (а).

Интернет ресурсы

http://www.livegif.ru/