Видимое движение звёзд и Луны

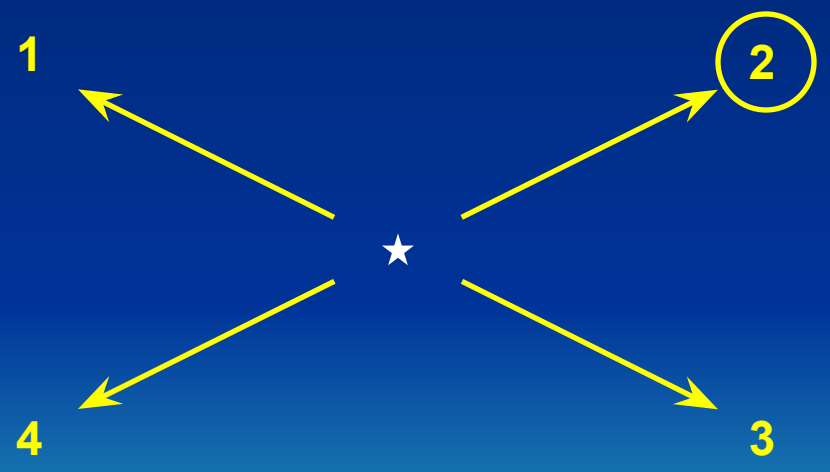

На широте Нижнего Новгорода

В каком направлении будет двигаться звезда ?

Восток

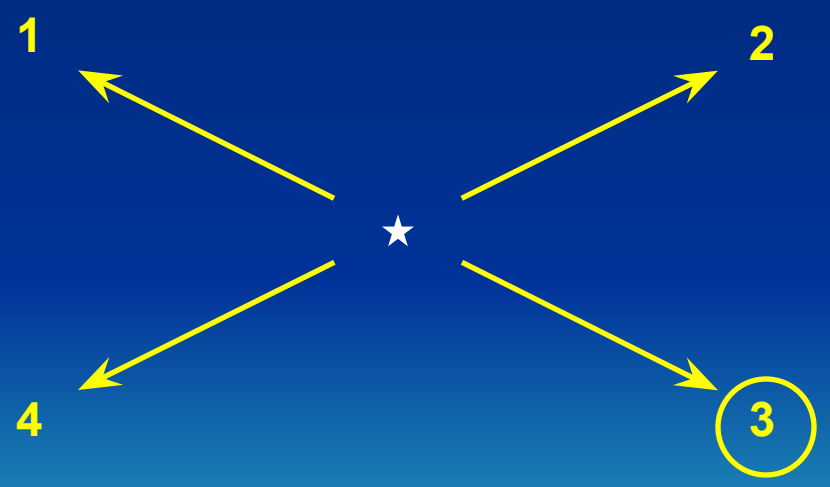

На широте Нижнего Новгорода

В каком направлении будет двигаться звезда ?

Запад

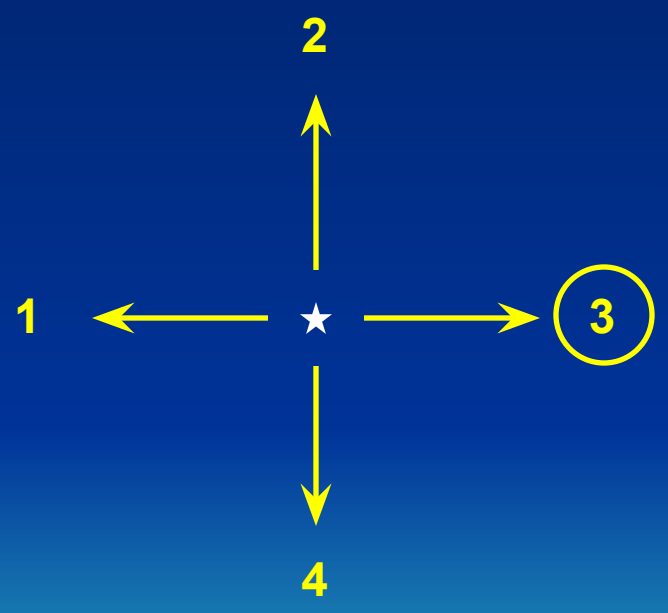

На широте Нижнего Новгорода

В каком направлении будет двигаться звезда ?

Север

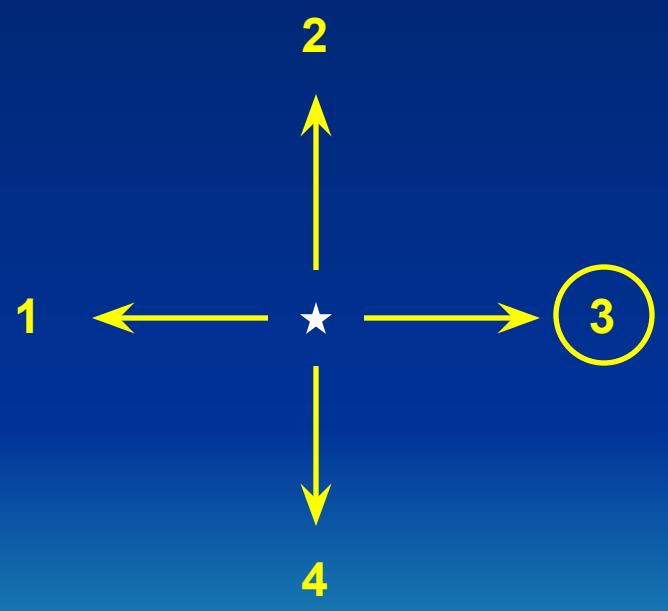

На широте Нижнего Новгорода

В каком направлении будет двигаться звезда ?

Юг

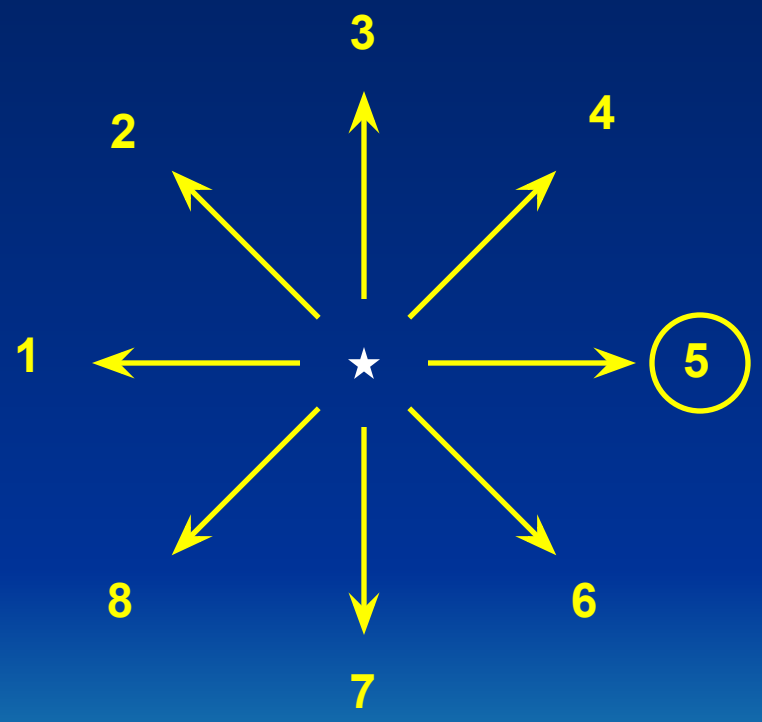

На северном полюсе

В каком направлении будет двигаться звезда ?

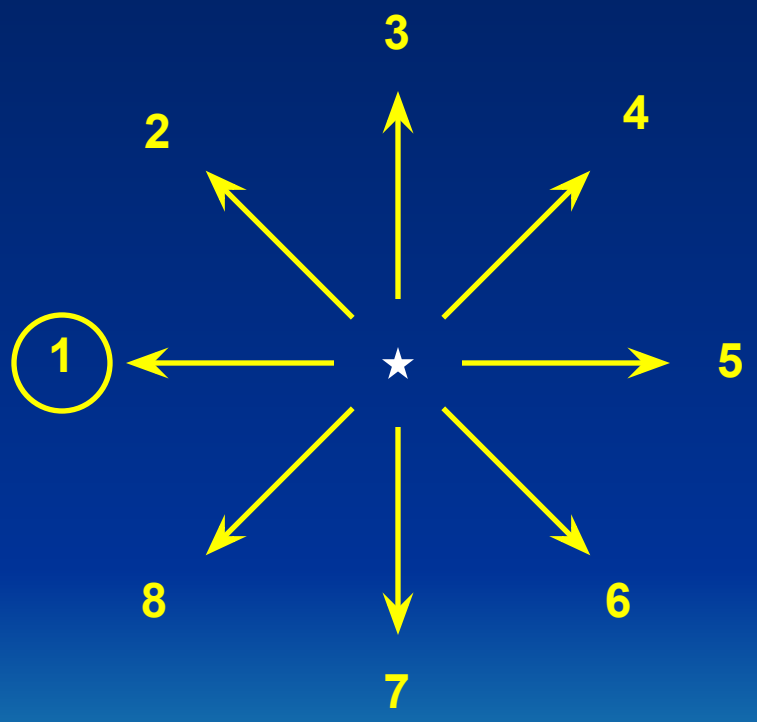

На южном полюсе

В каком направлении будет двигаться звезда ?

В каком направлении будет двигаться Полярная звезда ?

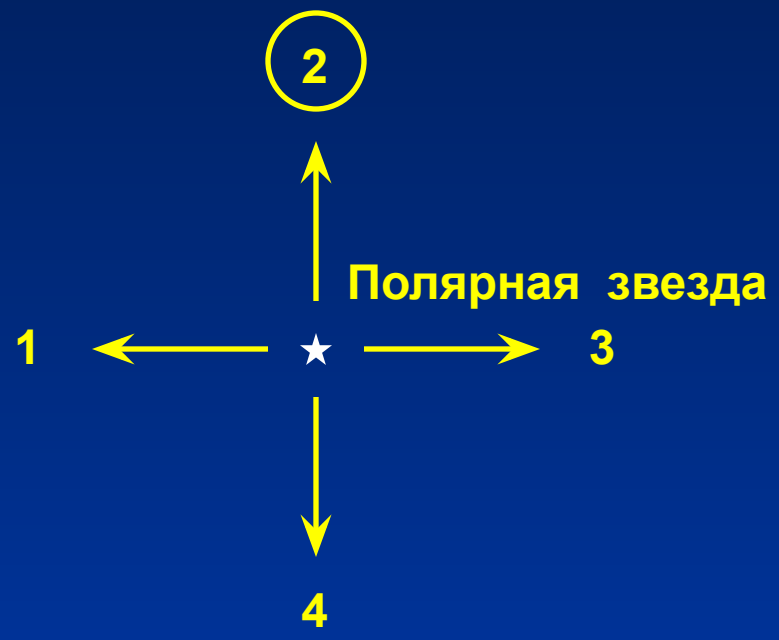

Север

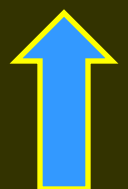

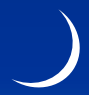

На широте Нижнего Новгорода

Молодая или старая Луна ?

Запад

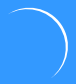

На широте Нижнего Новгорода

Молодая или старая Луна ?

Восток

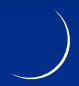

На широте Нижнего Новгорода

Молодая или старая Луна ?

Запад

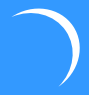

На широте Нижнего Новгорода

Молодая или старая Луна ?

Юг

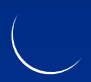

На широте Нижнего Новгорода

Молодая или старая Луна ?

Восток

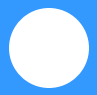

На широте Нижнего Новгорода

Молодая или старая Луна ?

Запад

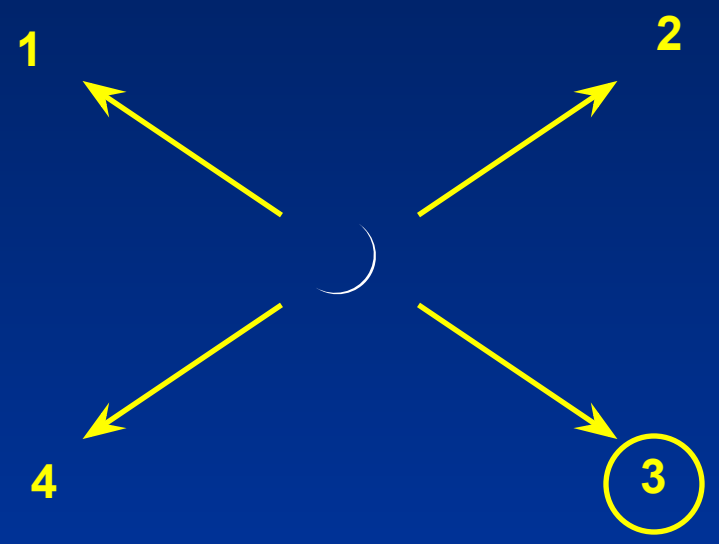

На широте Нижнего Новгорода

В каком направлении будет двигаться Луна ?

Запад

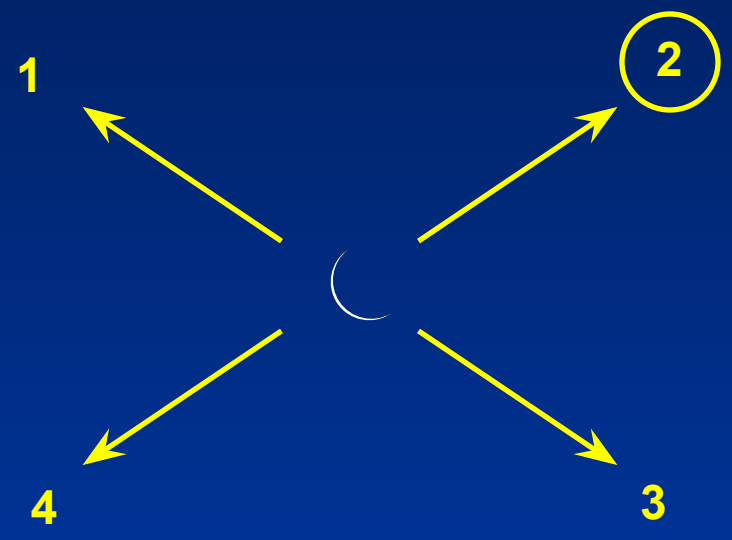

На широте Нижнего Новгорода

В каком направлении будет двигаться Луна ?

Восток

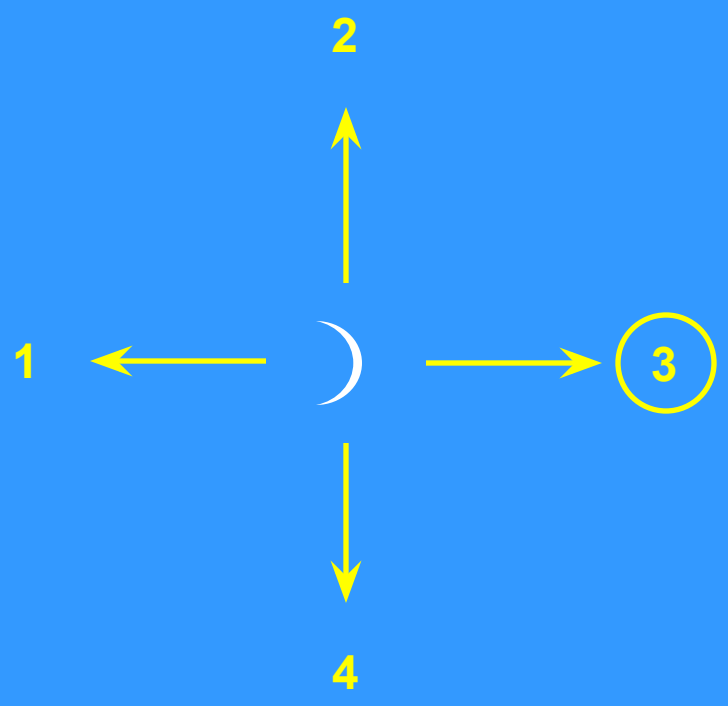

На широте Нижнего Новгорода

В каком направлении будет двигаться Луна ?

Юг

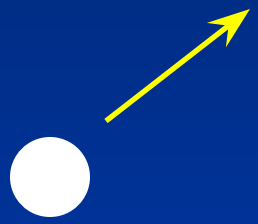

На широте Нижнего Новгорода

Определите сторону горизонта

?

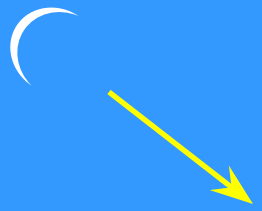

На широте Нижнего Новгорода

Определите сторону горизонта

?

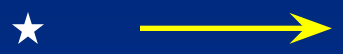

На широте Нижнего Новгорода

Определите сторону горизонта

?

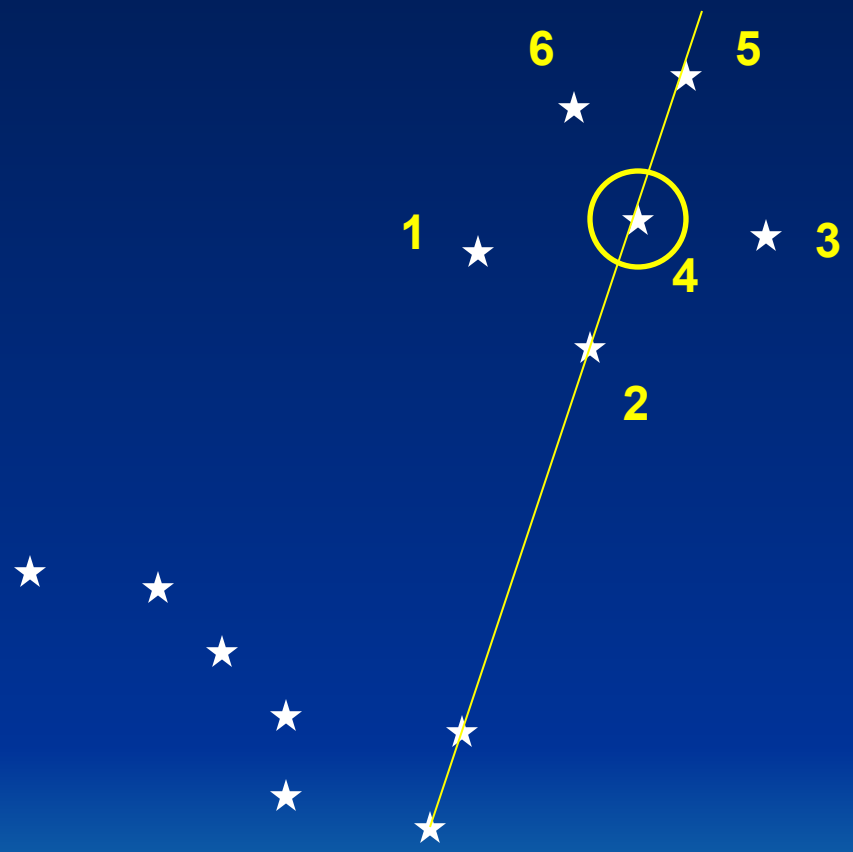

На широте Нижнего Новгорода

Найдите Полярную звезду

Север

На широте Нижнего Новгорода

Сколько прошло времени ?

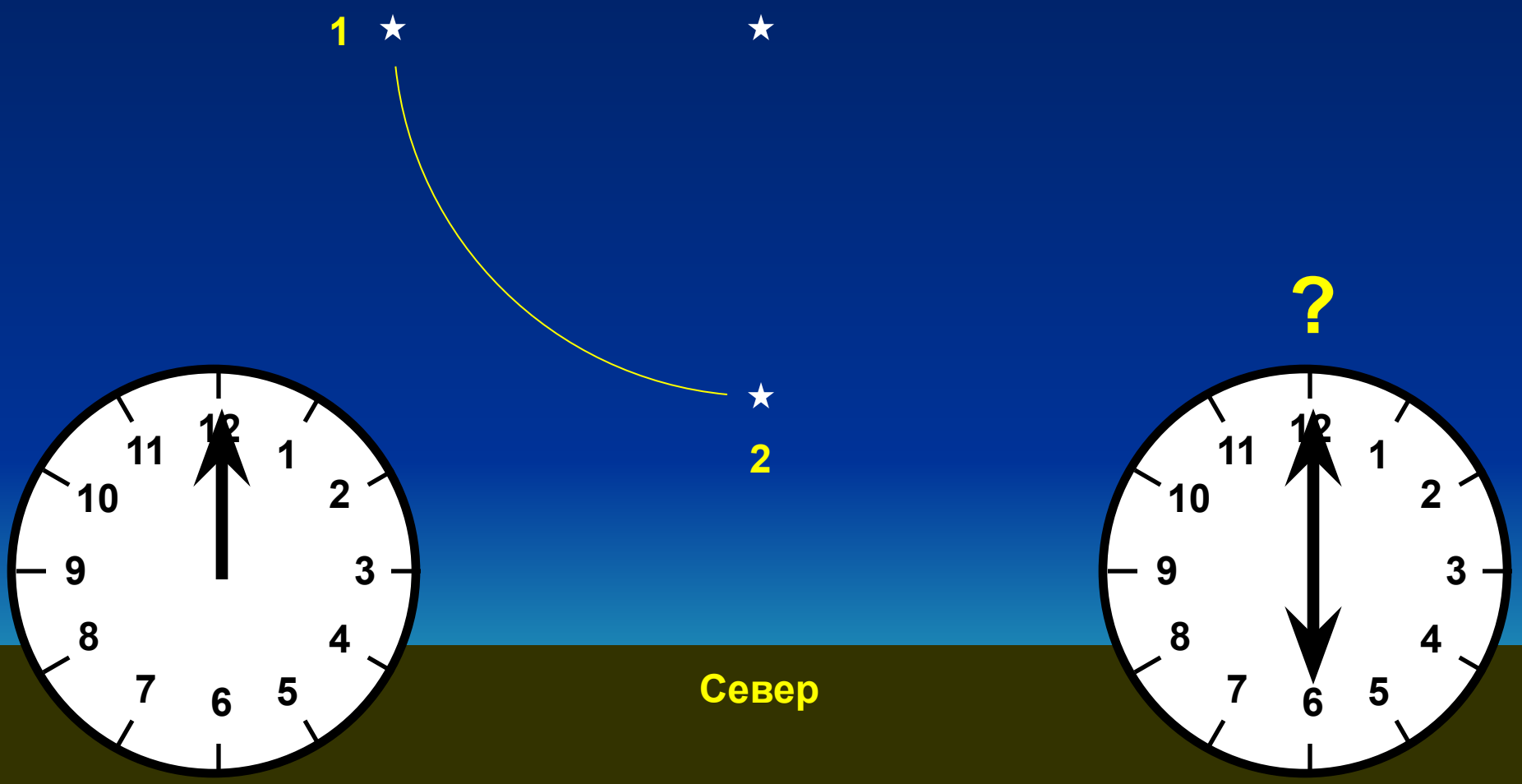

Полярная звезда