Prezentacii.com

Изменения в природе происходят год от года...

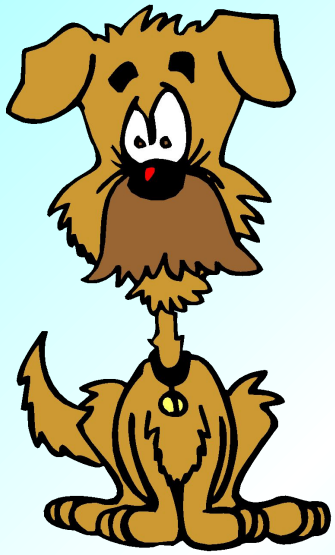

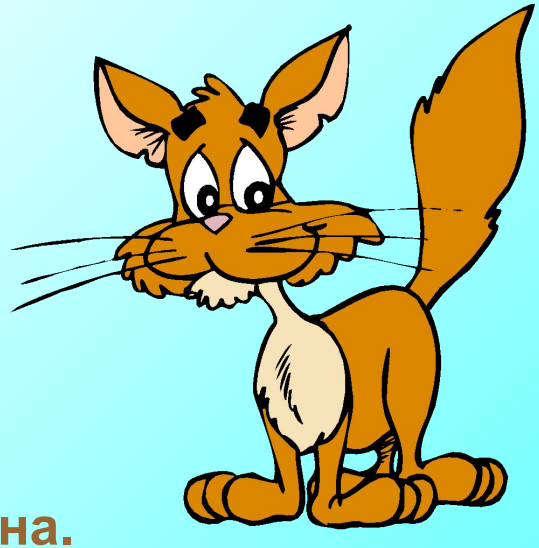

МОУ СОШ №256

г.Фокино Приморский край.

Каратанова Марина Николаевна.

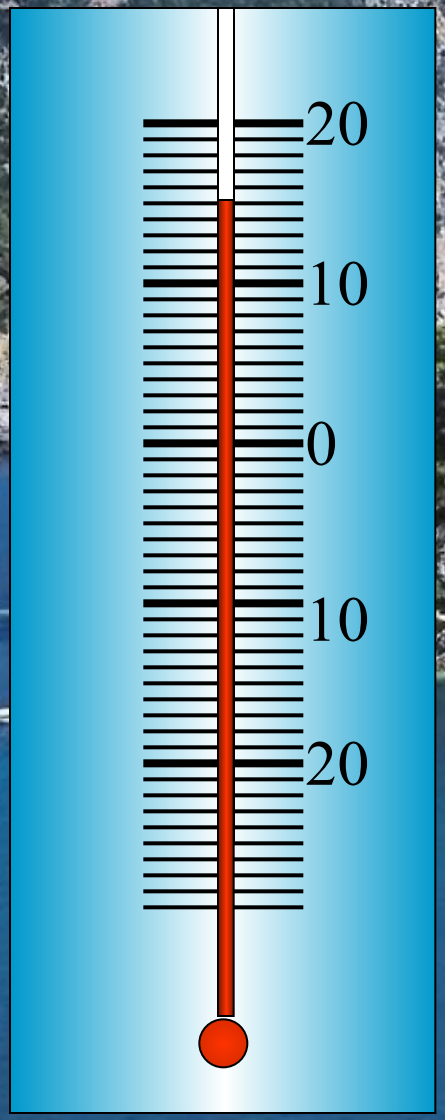

15 градусов тепла

15 градусов выше нуля

+15º,С (плюс 15º,С)

www.hebus.com

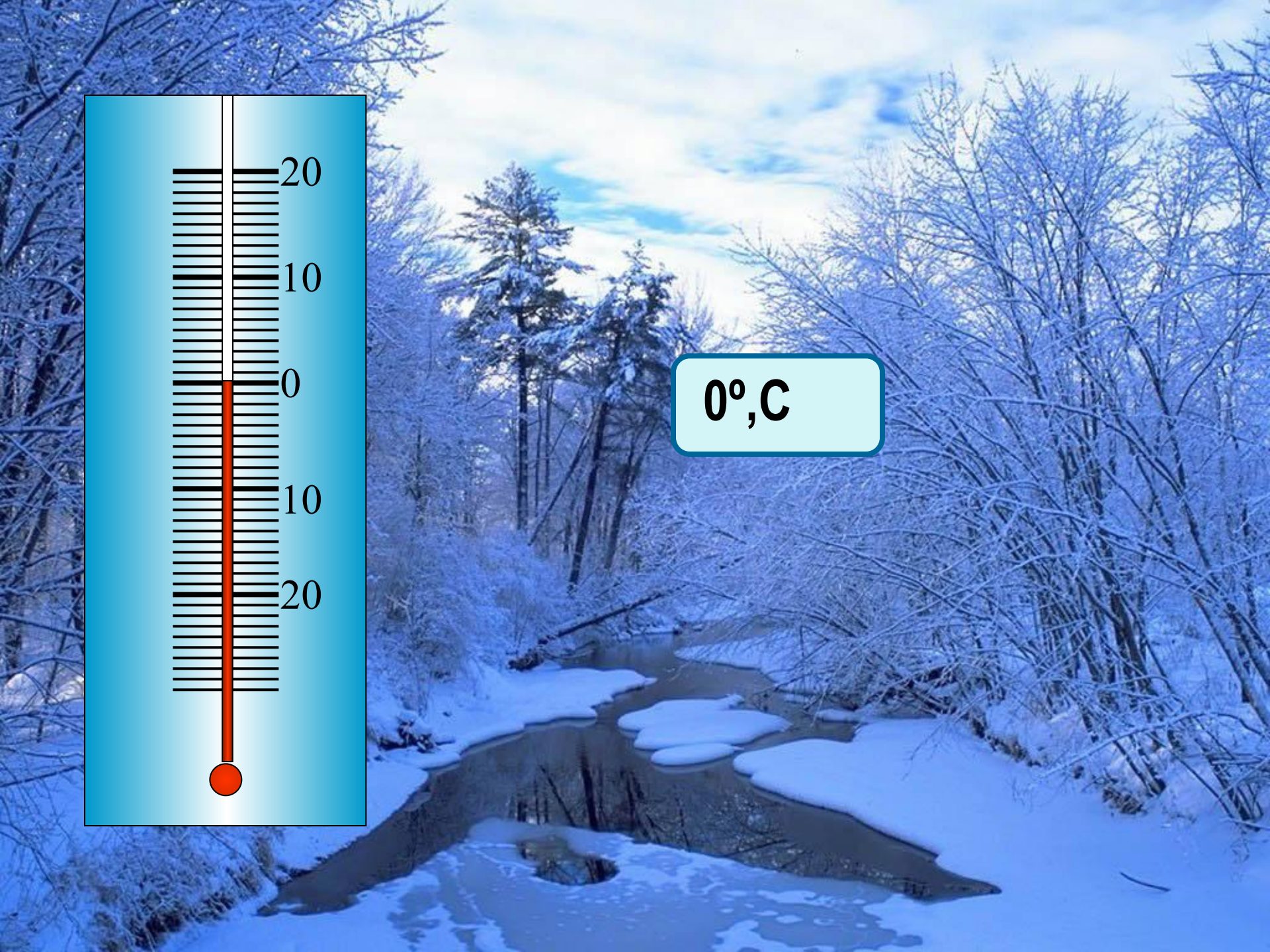
20
10
0
10
20
0º,C

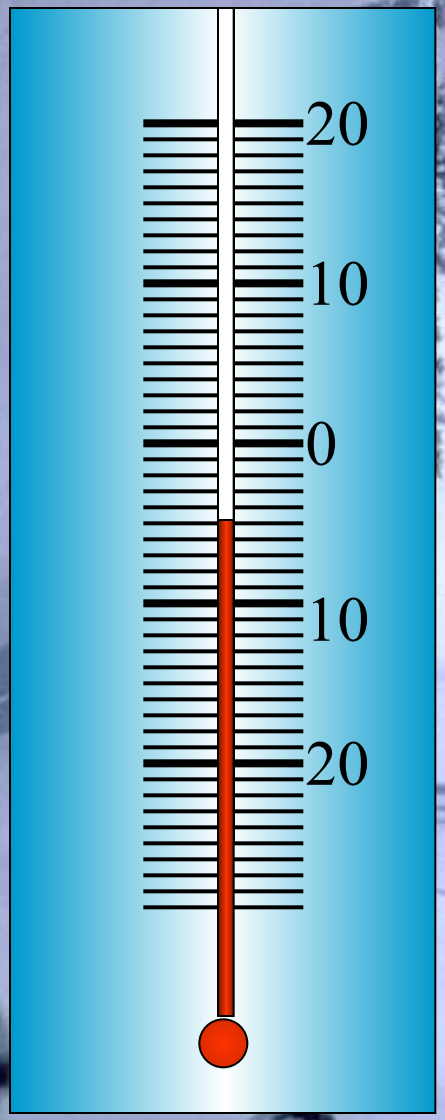

5 градусов мороза

5 градусов ниже нуля

-5°,С (минус 5°,С)

Запишите показания термометра.

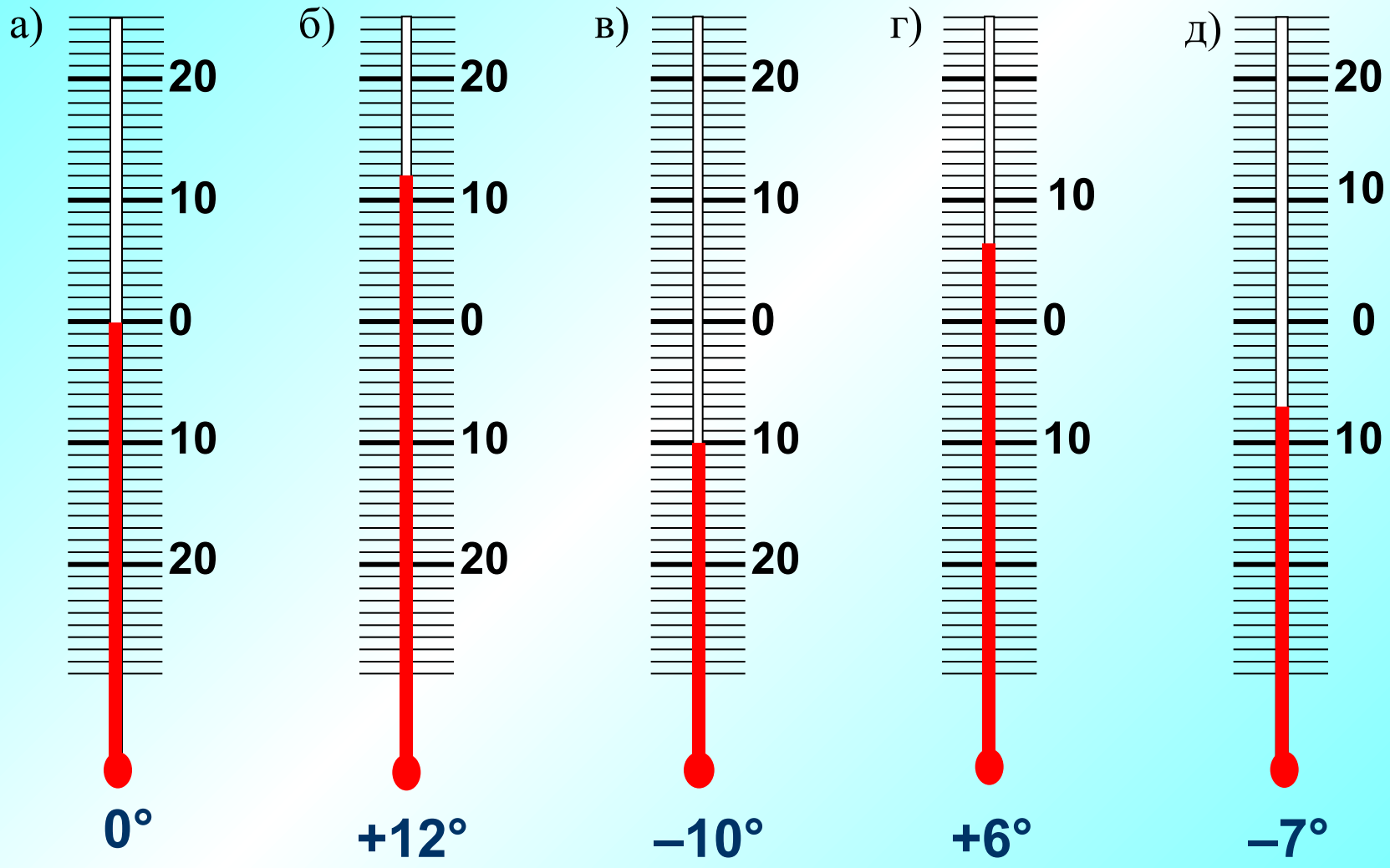

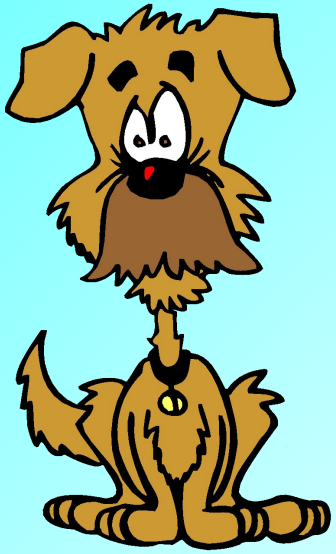

6 класс.

Изменение величин.

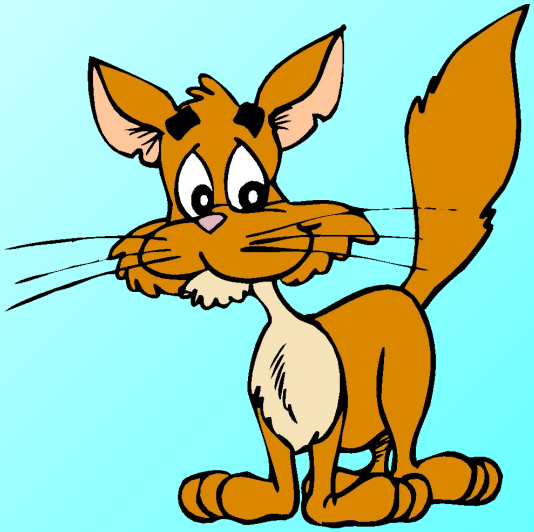

МОУ СОШ № 256
г.Фокино
Каратанова Марина Николаевна

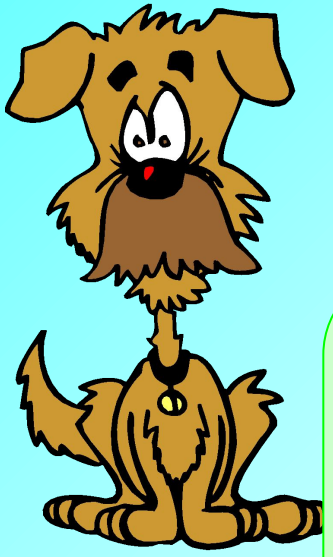

Изменения в природе Происходят год от года…

Да, с помощью положительных или отрицательных чисел.

уменьшаться, либо увеличиваться.

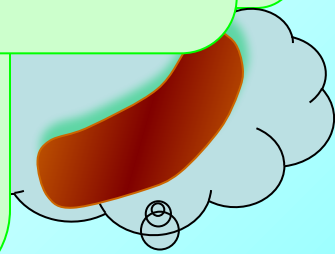

Понял!!!
Сегодня на уроке мы будем уменьшать или увеличивать величины, то есть ИЗМЕНЯТЬ их…

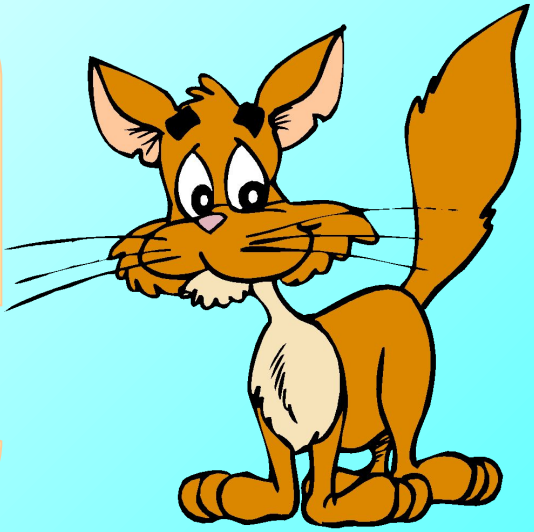

Проверка (2)

Температура воздуха увеличилась, столбик термометра …

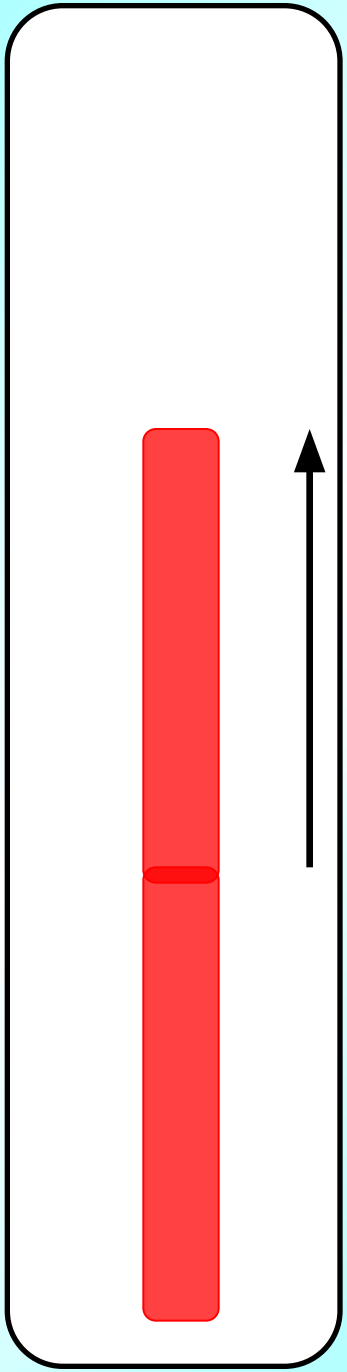

… поднимается

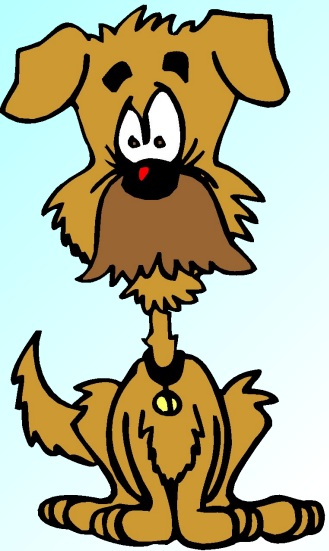

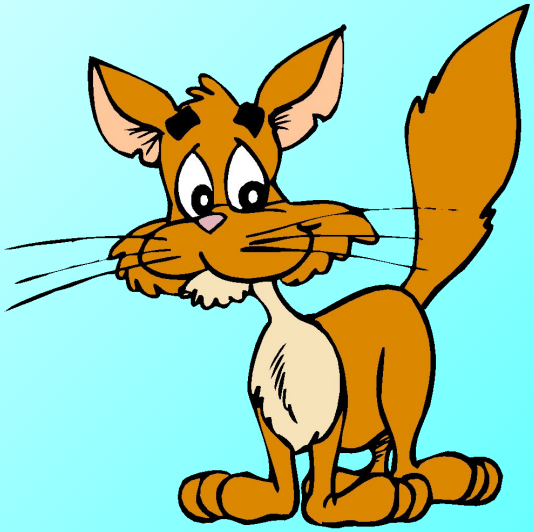

Проверка (2)

Температура воздуха уменьшилась, столбик термометра …

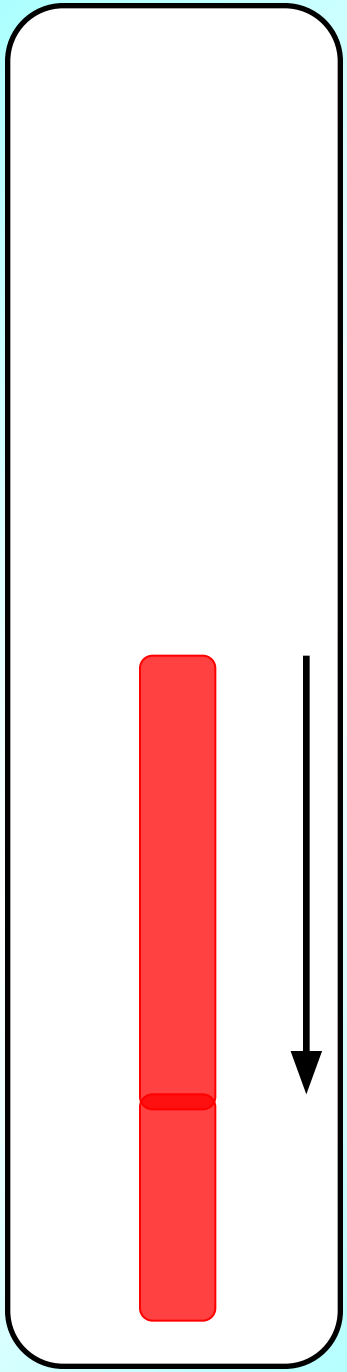

… падает.

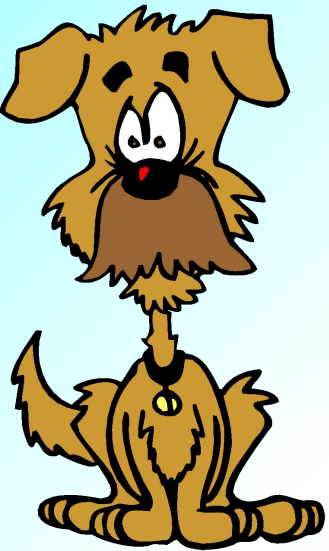

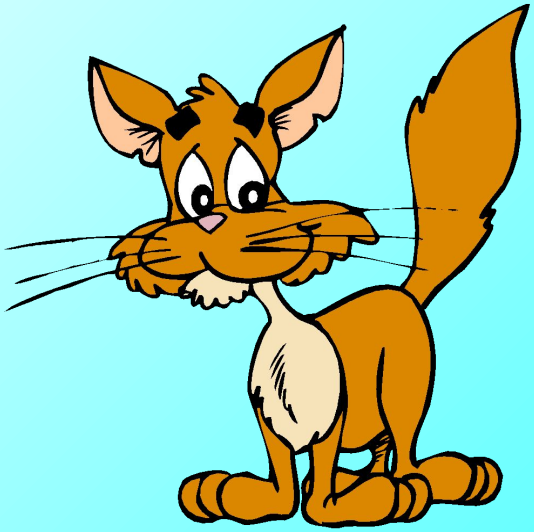

А при чем тут положительные и отрицательные числа?

Увеличение величины выражается положительным числом, а уменьшение – отрицательным.

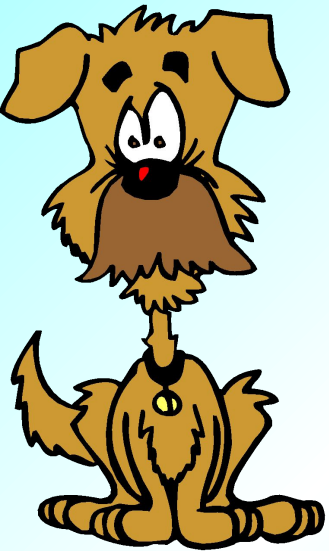

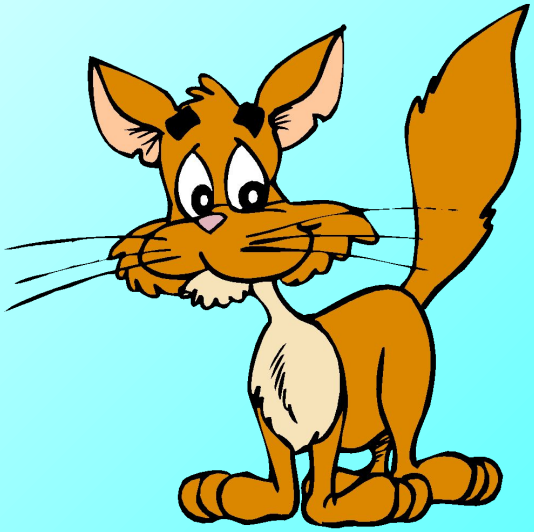

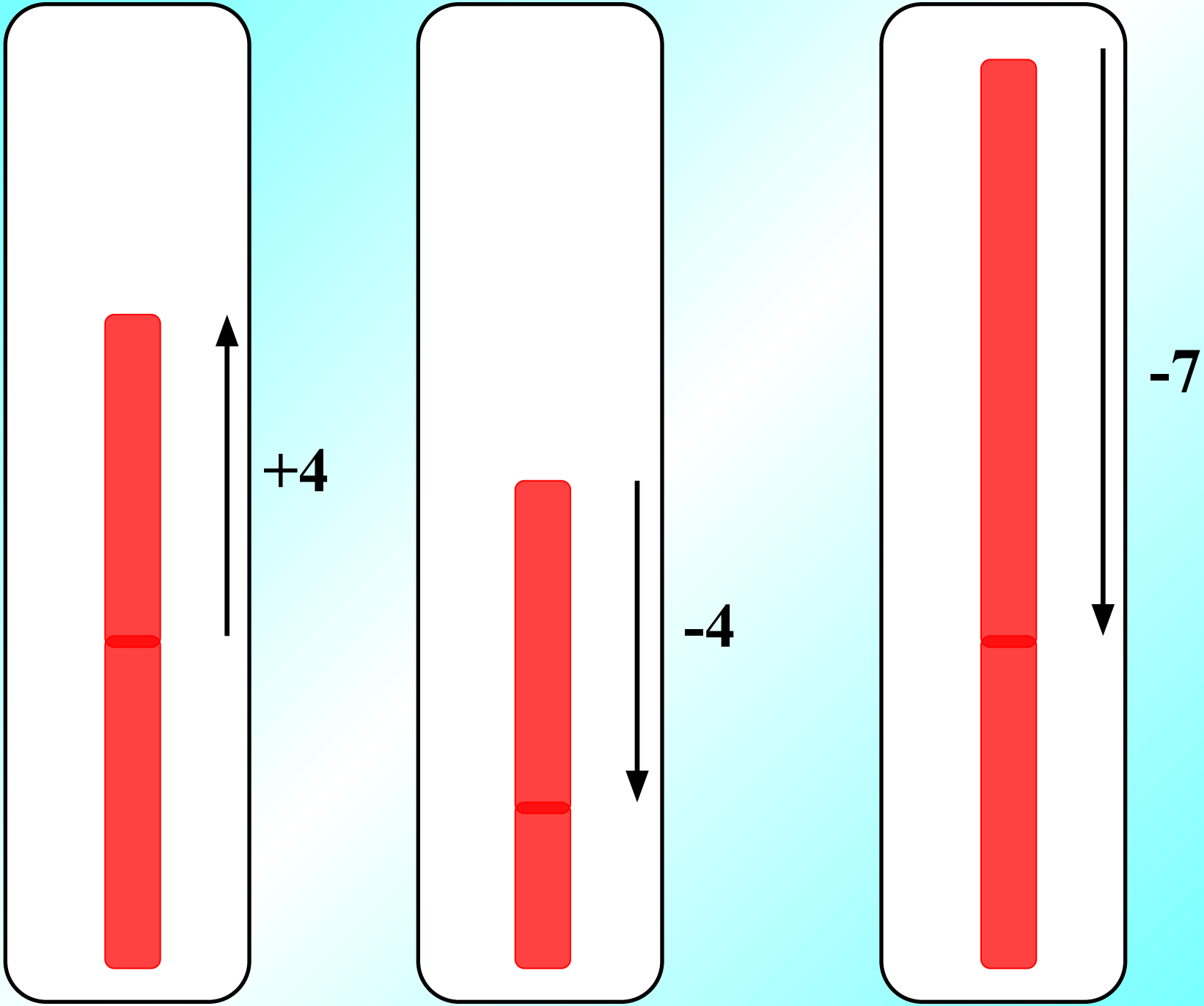
+4
-4
-7

Восстановите предложения:

- Температура воздуха была 10°С, а стала 7°С, значит, она изменилась на ..... -3°С .....
- Температура воздуха была 8°С, а потом изменилась на +4°С, значит стала .. +12°С ..
- Температура воздуха изменилась на -5°С и стала 19°С, значит была ..... +24°С .....

Все правильно!

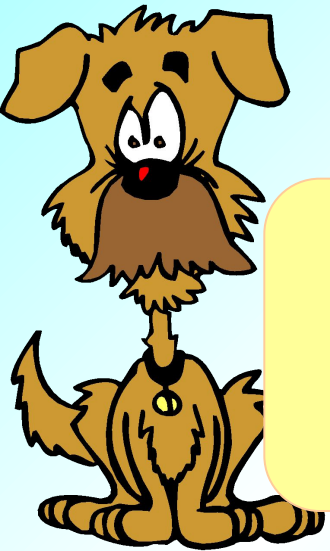

А как это будет выглядеть на координатной прямой?

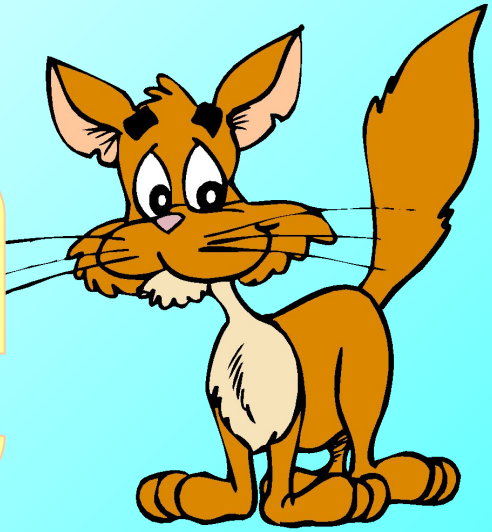

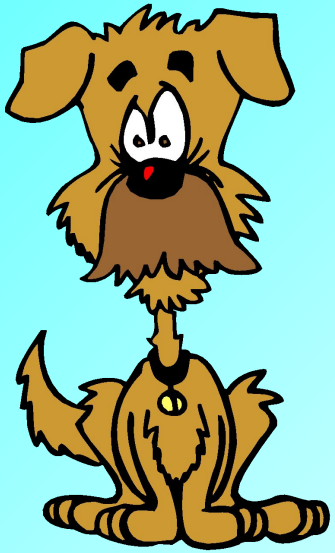

Число, показывающее положение точки на прямой - координата

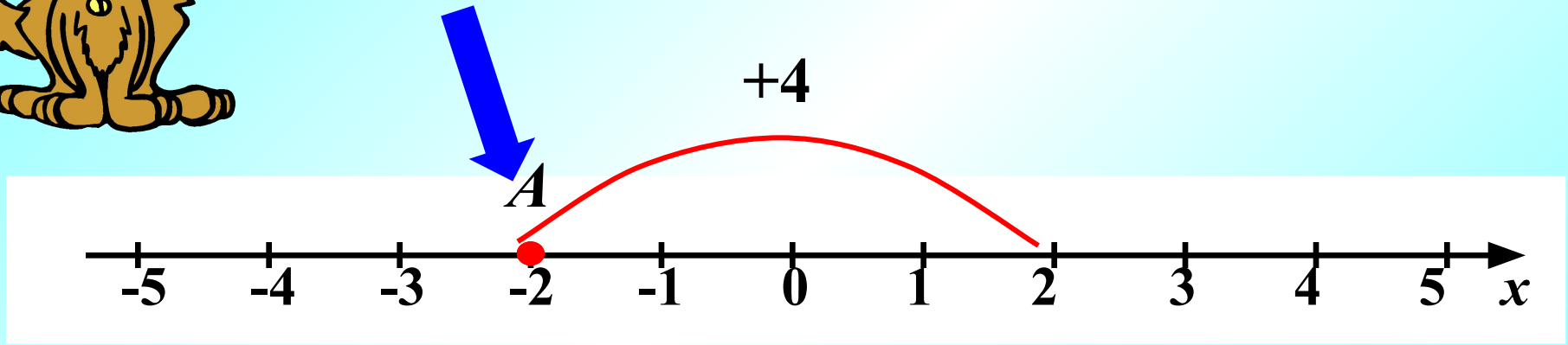

Перемещение вправо – изменение координаты на .. +4

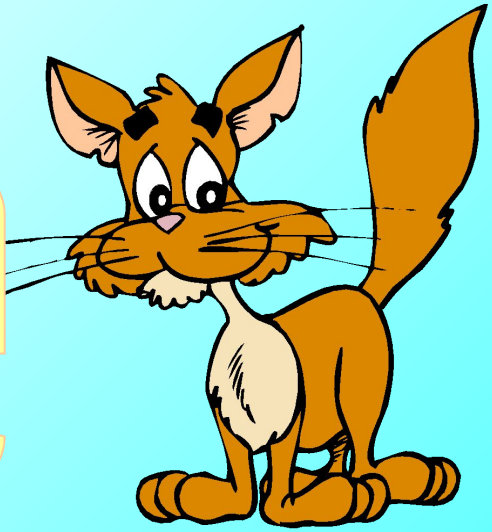

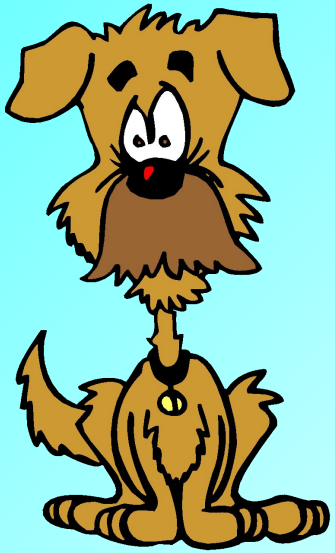

А перемещение влево?

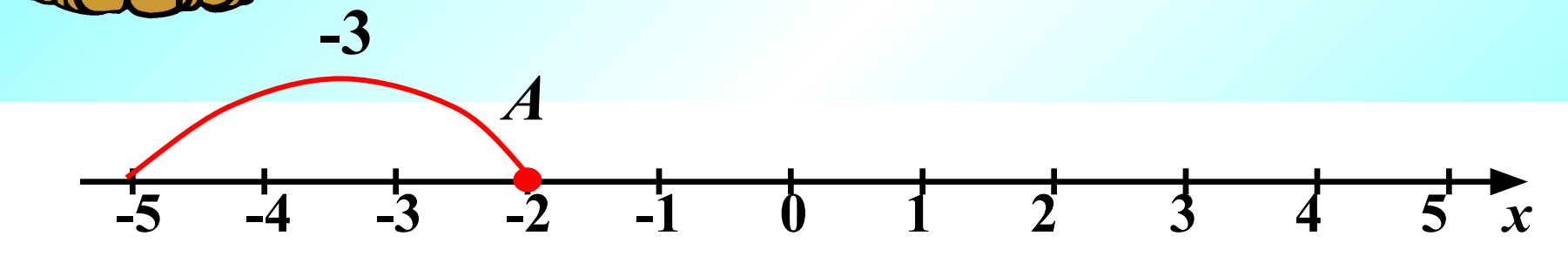

Перемещение влево – изменение координаты на ... -3

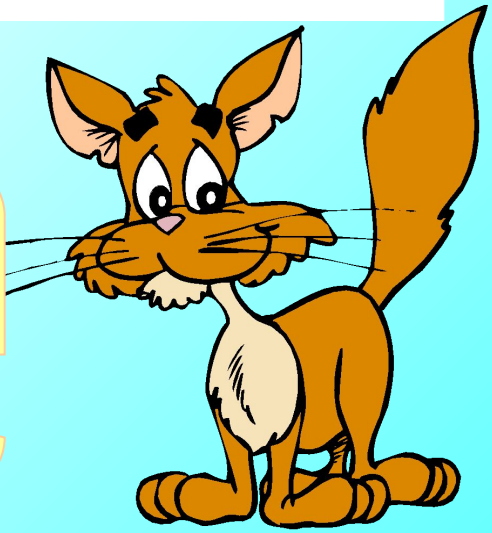

Задание.
Заполните пропуски:

1)

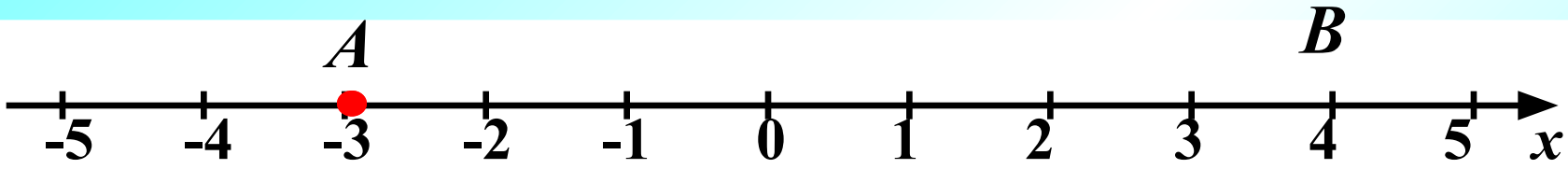

Перемещение вправо, координата изменилась на

Координата увеличилась

.. + 7

2)

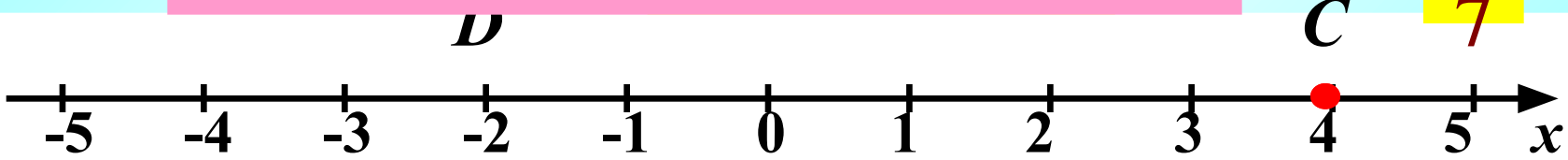

Перемещение влево, координата изменилась на

Координата уменьшилась

.. - 6

3)

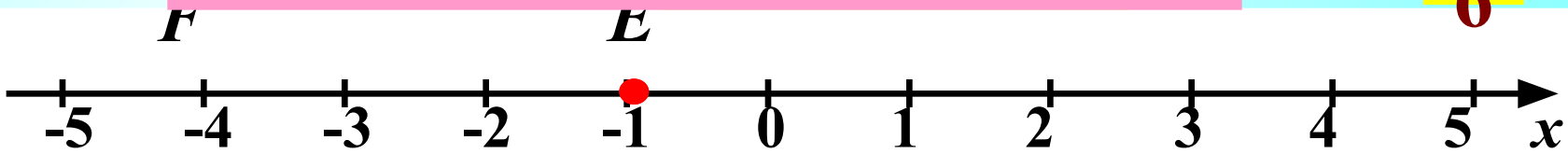

Перемещение влево, координата изменилась на

Координата уменьшилась

.. - 3

Заполните пропуски:

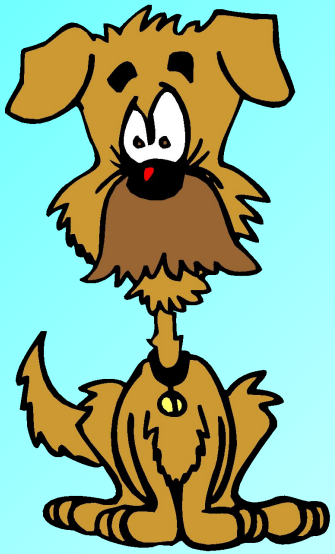

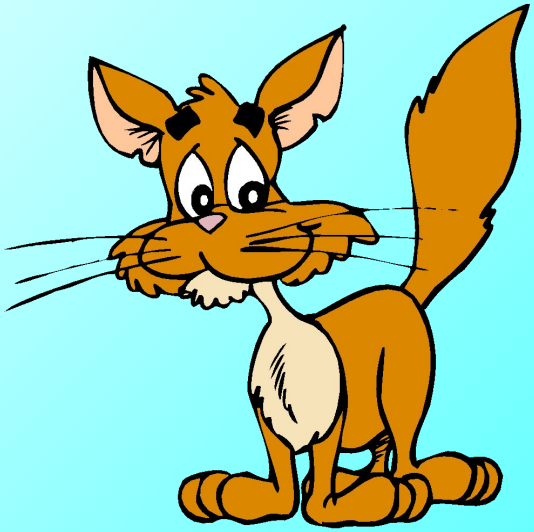

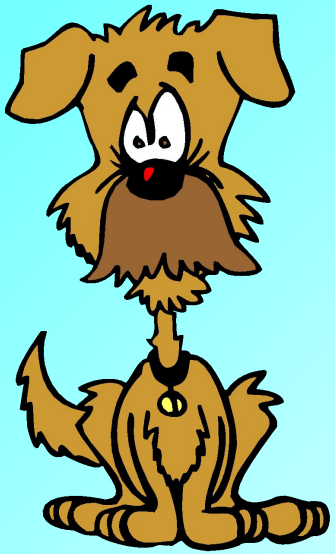

A(-3) —(-4)→ D(-7)

M(2) —(-6)→ N(-4)

E(-2) —(+7)→ F(5)

B(-4) —(8)→ F(4)

P(8) —(-2)→ F(6)

B(-8) —(3)→ F(-5)

Спасибо за урок!

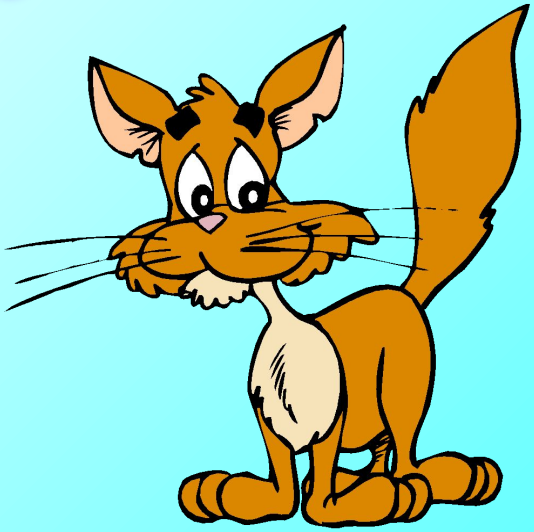