Транспортир
Измерение углов

(Математика 5 класс)

Транспортир.
История транспортира.
Использование транспортира в жизни человека.
Виды транспортиров.
Измерение градусной меры угла.
Определение градусной меры углов.

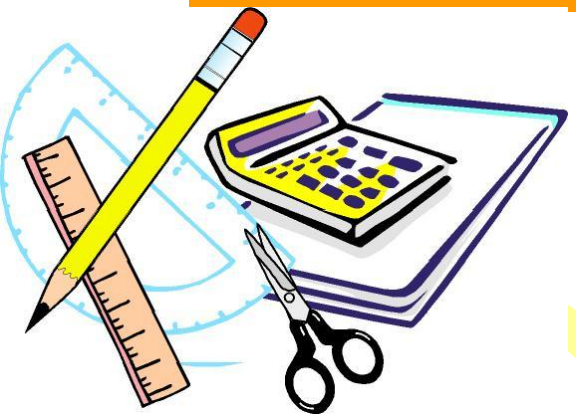

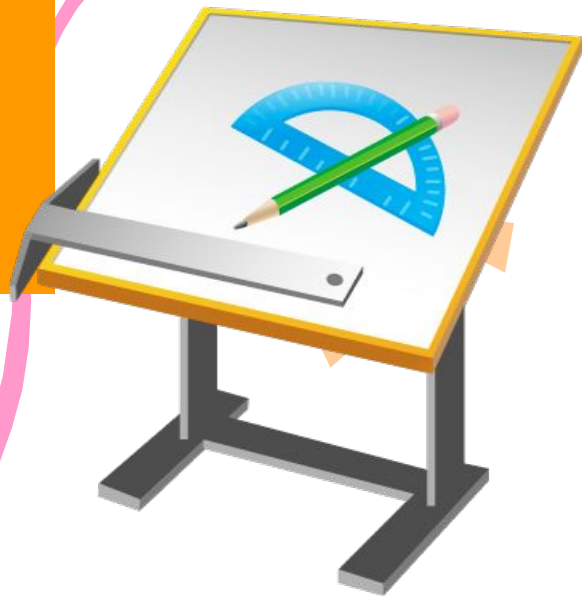

Транспортир (от лат. *transporto* «переношу») — инструмент для построения и измерения углов.

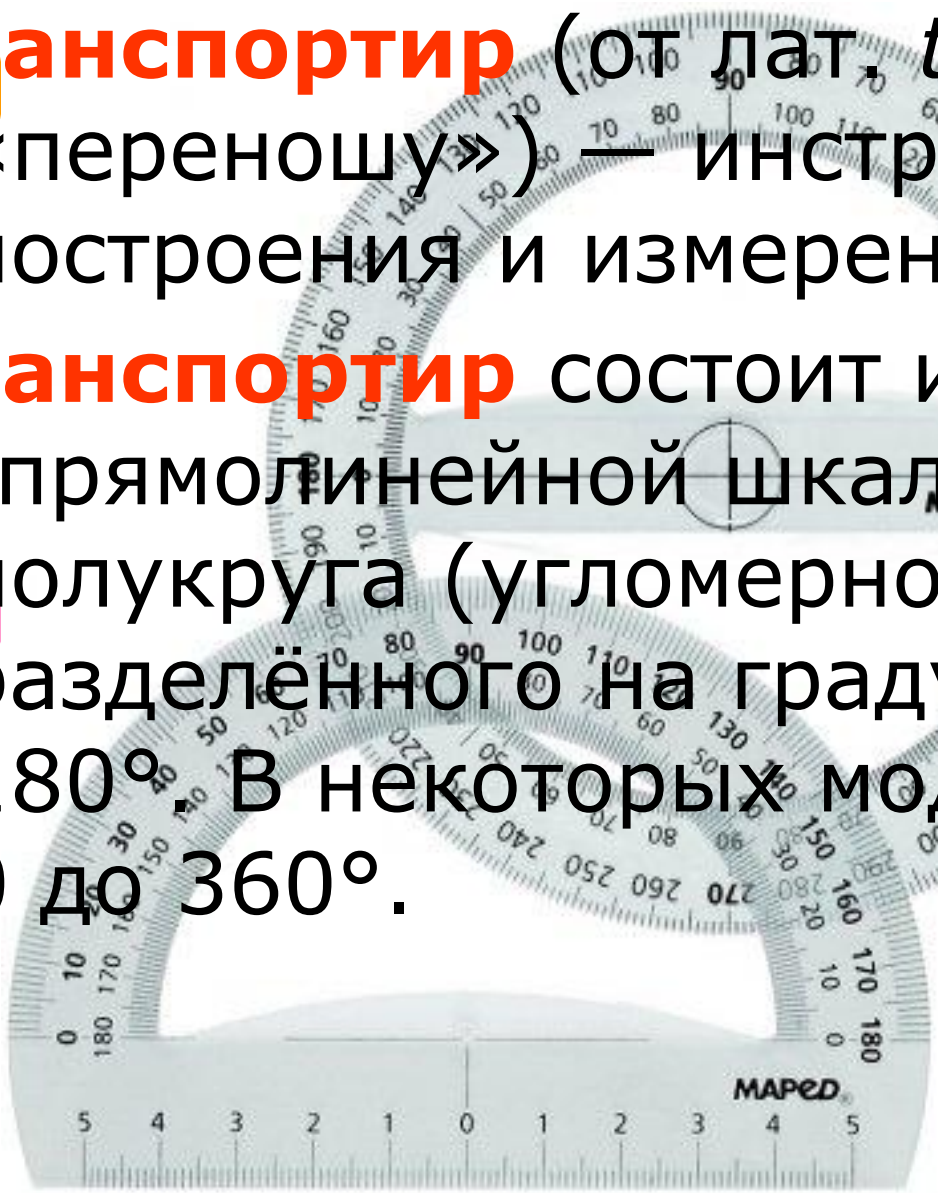

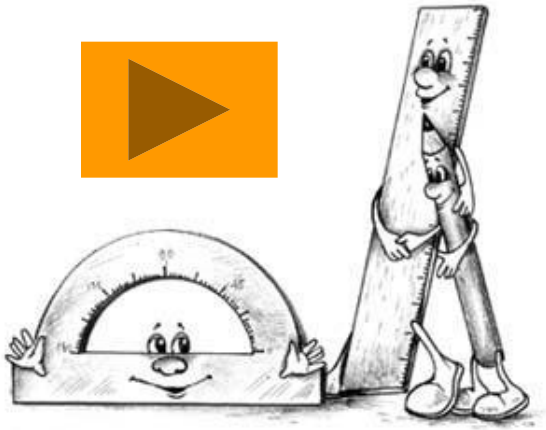

Транспортир состоит из линейки (прямолинейной шкалы) и полукруга (угломерной шкалы), разделённого на градусы от 0 до 180°. В некоторых моделях — от 0 до 360°.

Единицу величины угла называют градусом.

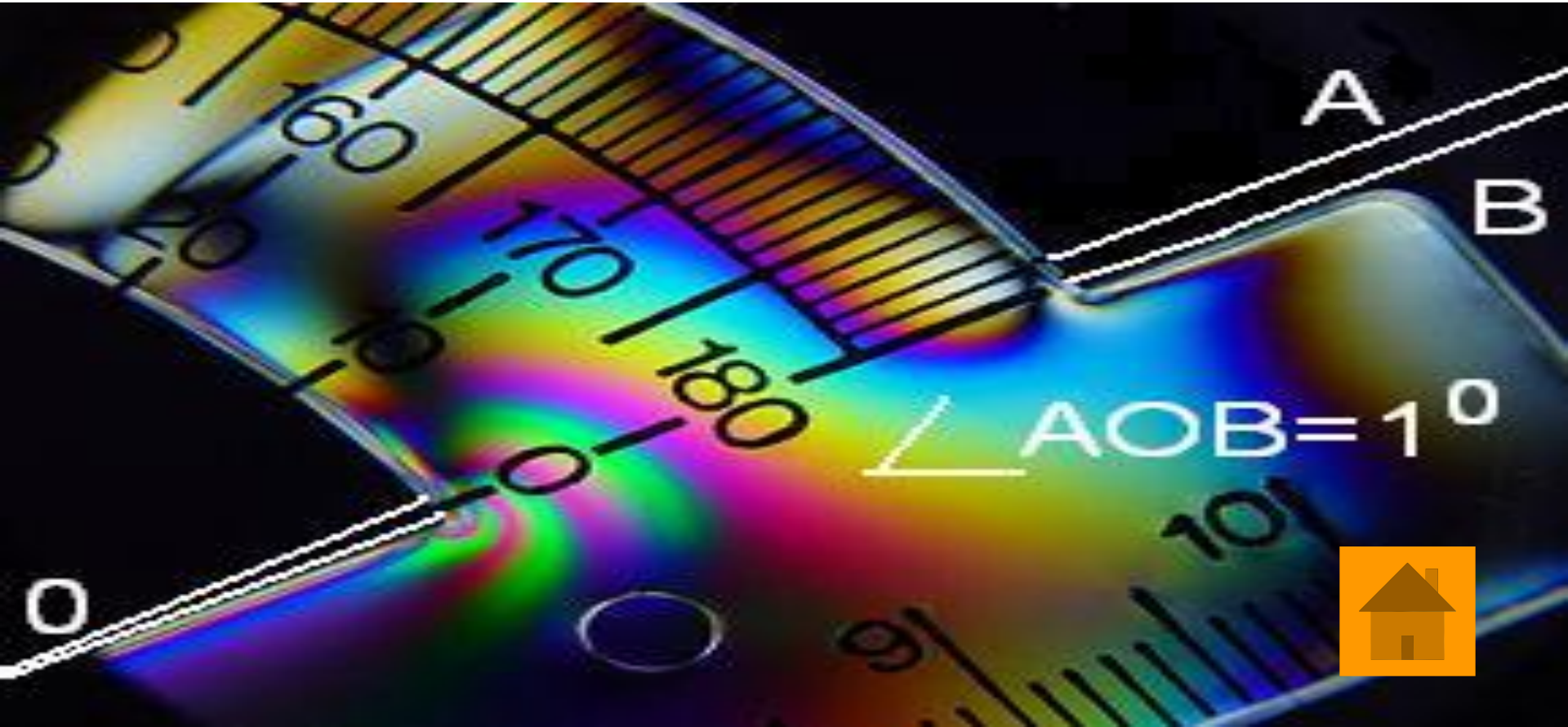

Градусом называют $\frac{1}{180}$ долю развернутого угла.

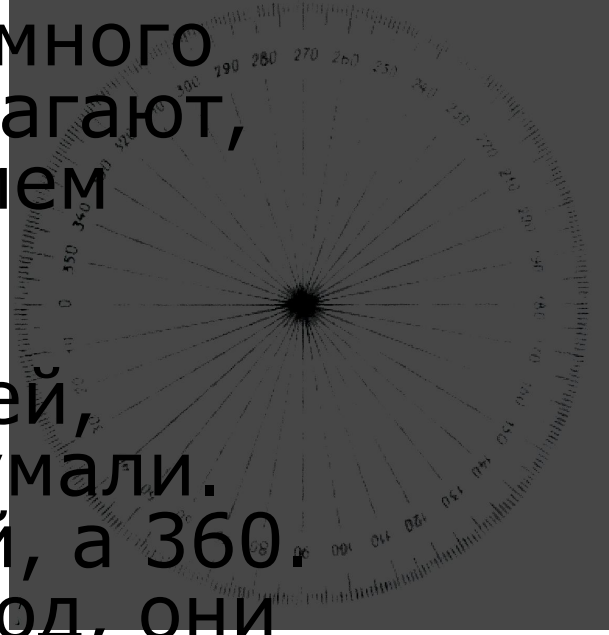

Первые транспортиры возникли много тысяч лет тому назад. Предполагают, что это было связано с созданием первого календаря. Древние математики нарисовали круг и разделили его на столько частей, сколько дней в году. Но они думали. Что в году не 365 или 366 дней, а 360. Поэтому круг, обозначающий год, они разделили на 360 равных частей. Такое изображение было очень полезным, на нем можно было отмечать каждый прошедший день, и видеть, сколько дней осталось до конца года. Каждой части дали название – градус. Градусная мера сохранилась и до наших дней. Картинку с древним календарем легко сделать, имея транспортир.

часто приходится измерять углы.

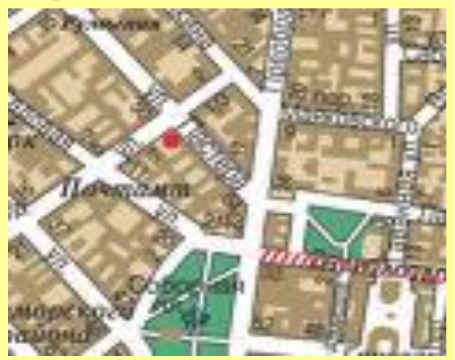

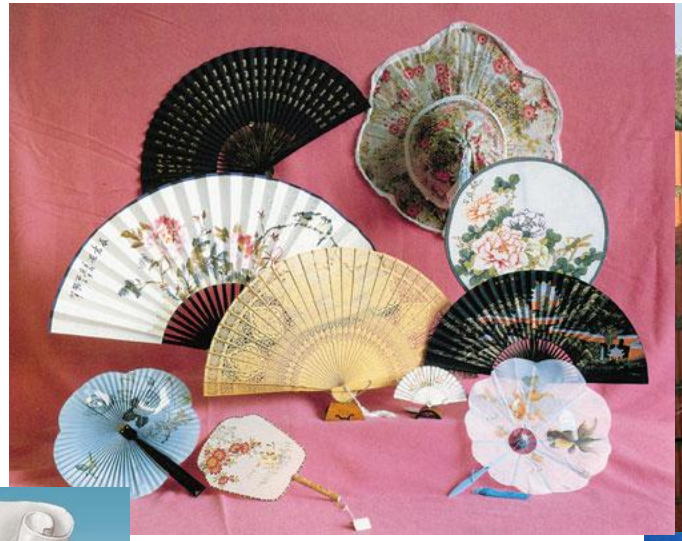

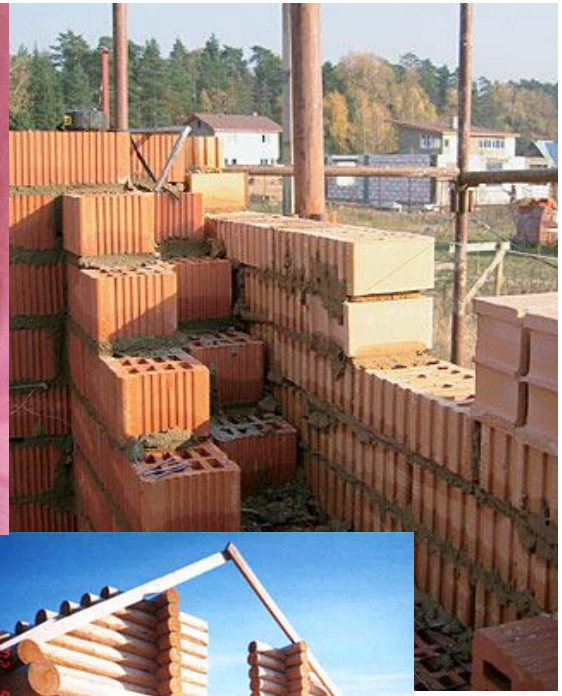

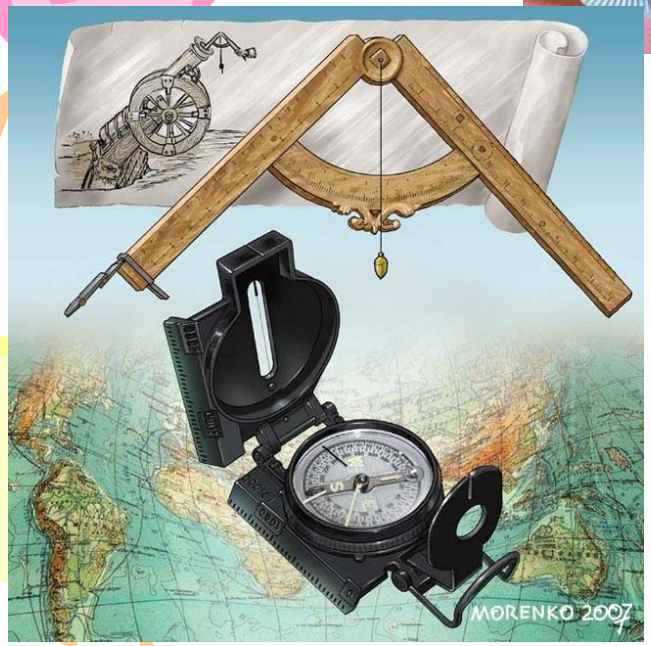

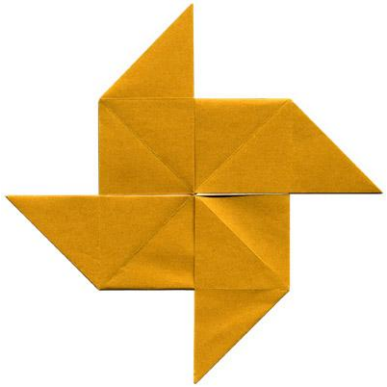

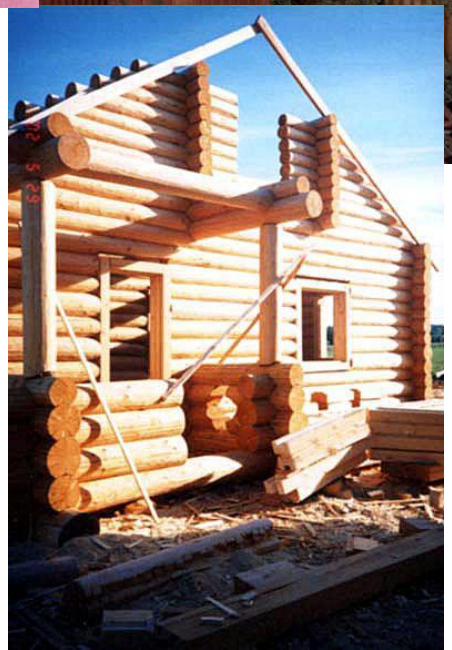

Разновидности транспортиров

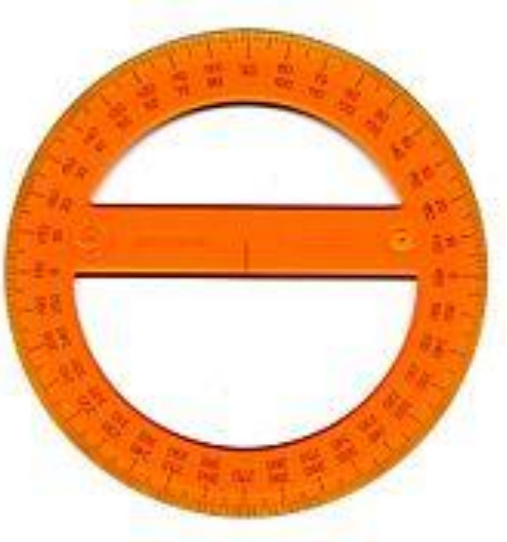

Круглый транспортир

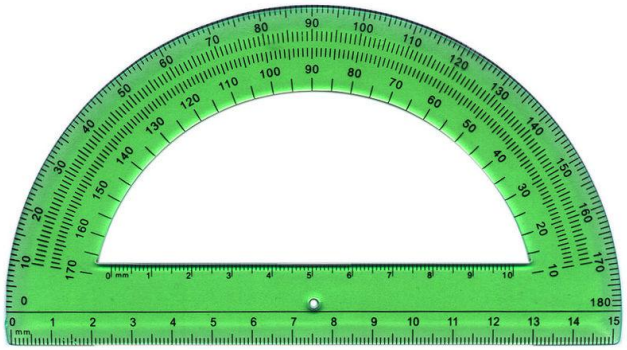

Полукруговой транспортир

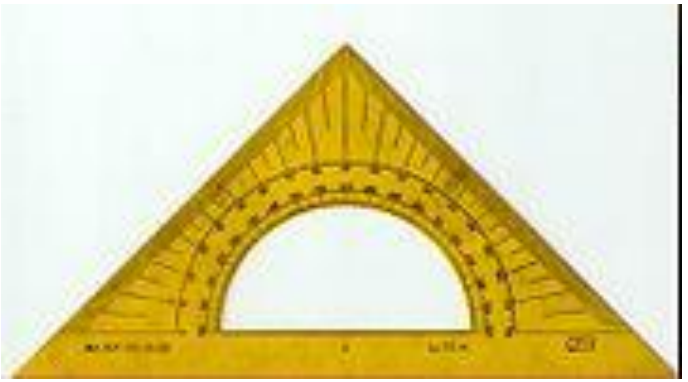

Геодезический транспортир

Измерение градусной меры угла при помощи транспортира.

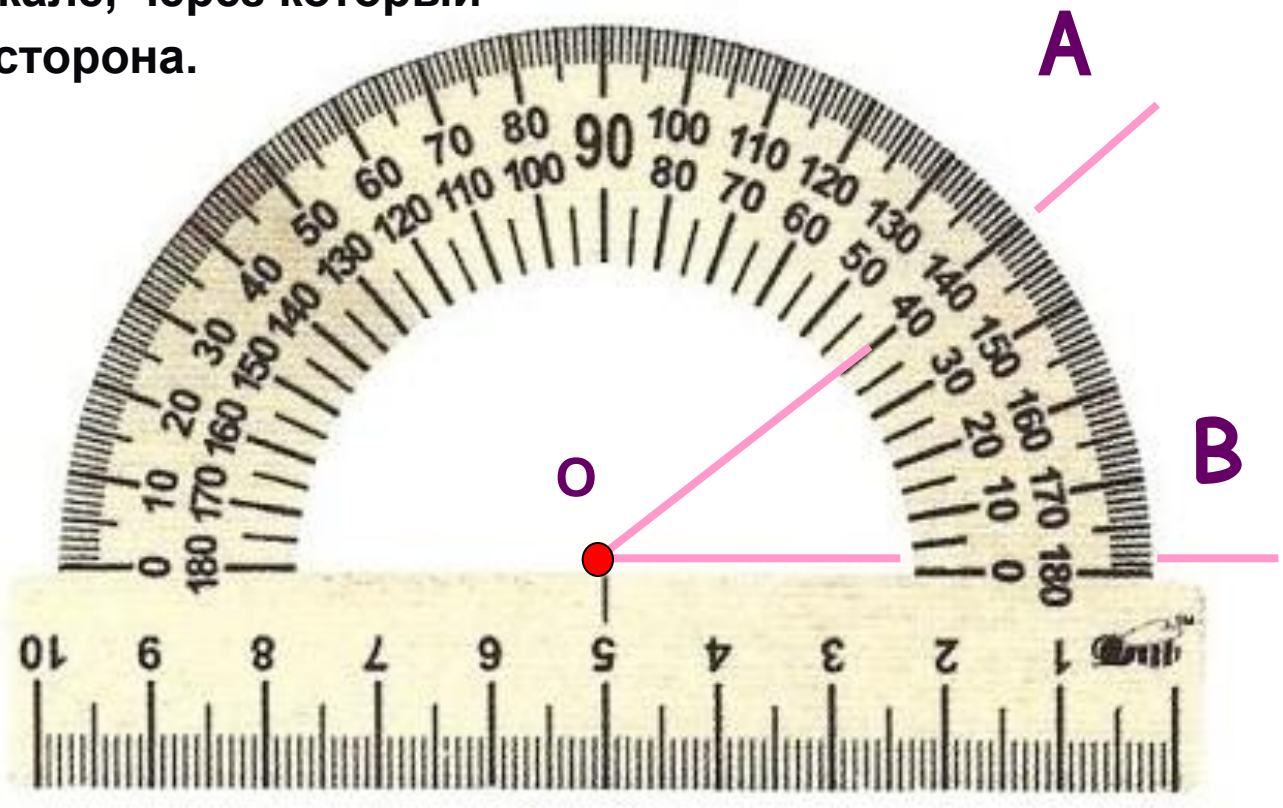

1. Совместить вершину угла с центром транспортира.
2. Расположить транспортир так, чтобы одна из сторон угла проходила через начало отсчета на шкале транспортира (т. е совместить с 0º).
3. Найти штрих на шкале, через который проходит вторая сторона.

$\angle AOB = 40^0$

Определите градусные меры углов.

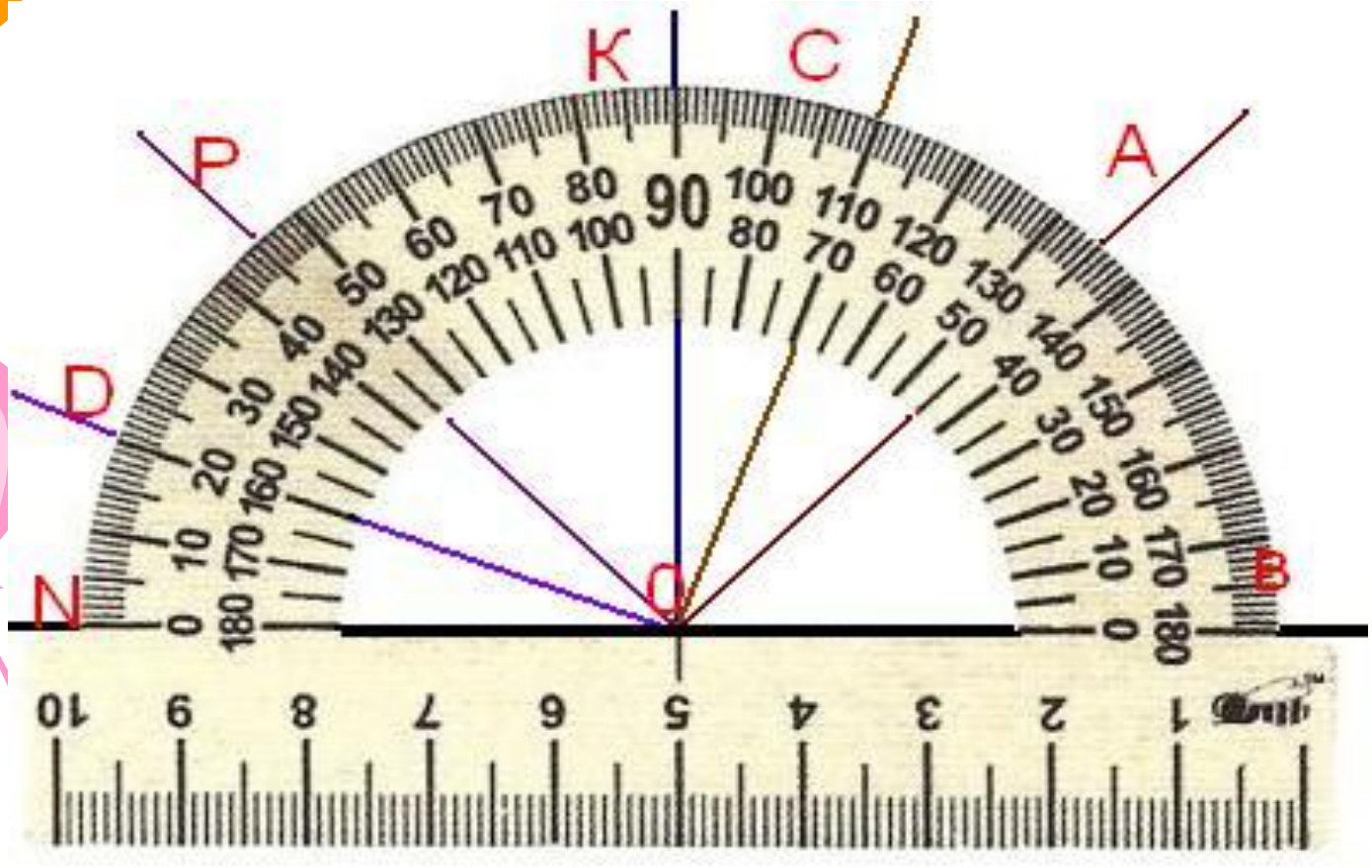

$\angle NOB =$ ___ $\angle BOC =$ ___ $\angle BOP =$ ___ $\angle DOP =$ ___

$\angle BOA =$ ___ $\angle BOK =$ ___ $\angle BOD =$ ___ $\angle NOD =$ ___

Проверь себя.

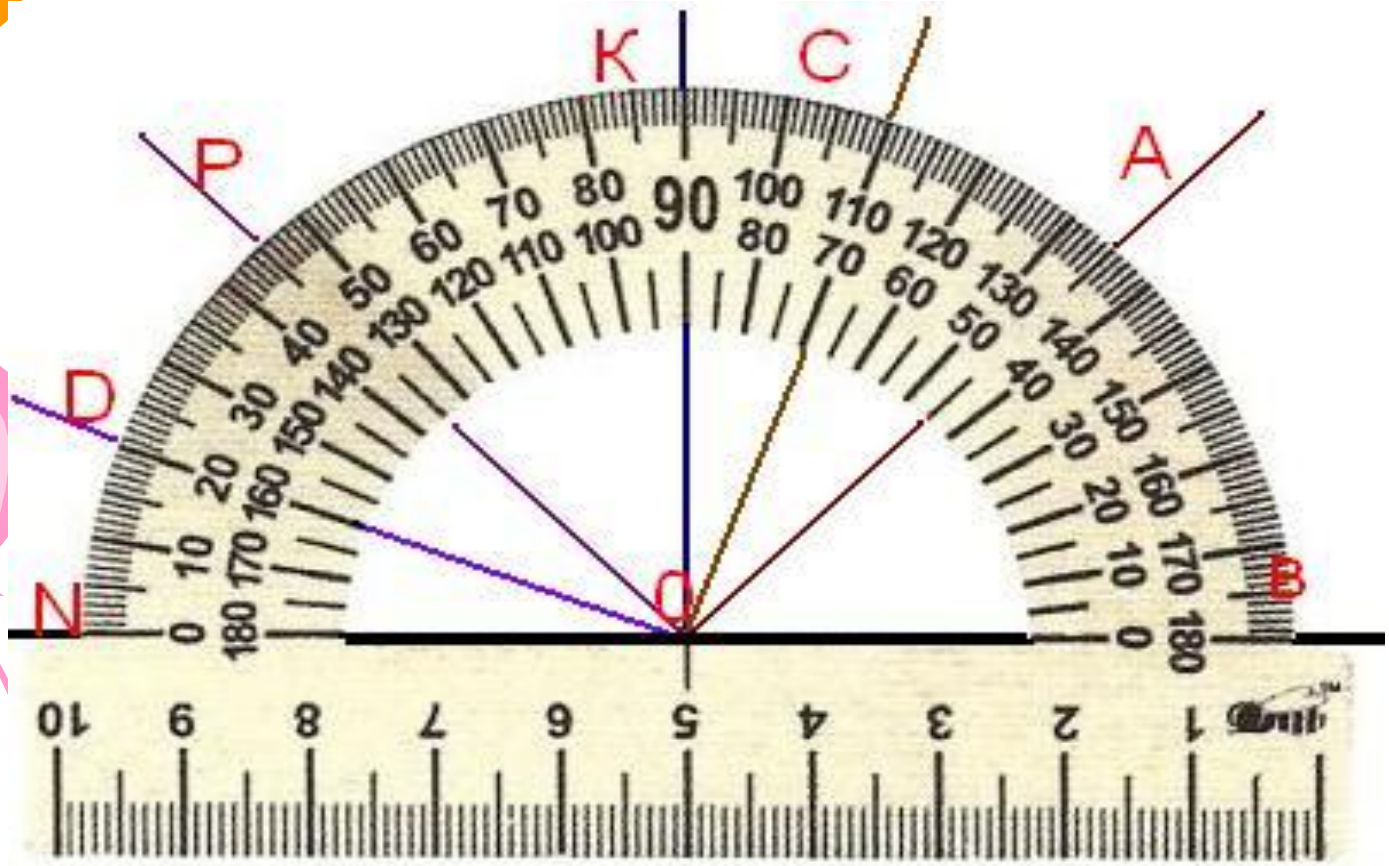

$\angle NOB = 180°$ $\angle BOC = 70°$ $\angle BOP = 135°$ $\angle DOP = 25°$

$\angle BOA = 45°$ $\angle BOK = 90°$ $\angle BOD = 160°$ $\angle NOD = 20°$

Презентацию выполнила
ученица 7 класса
МОУ « Бужаровская СОШ»
Гурбанова Полина.

Руководитель Попова Ольга Викторовна