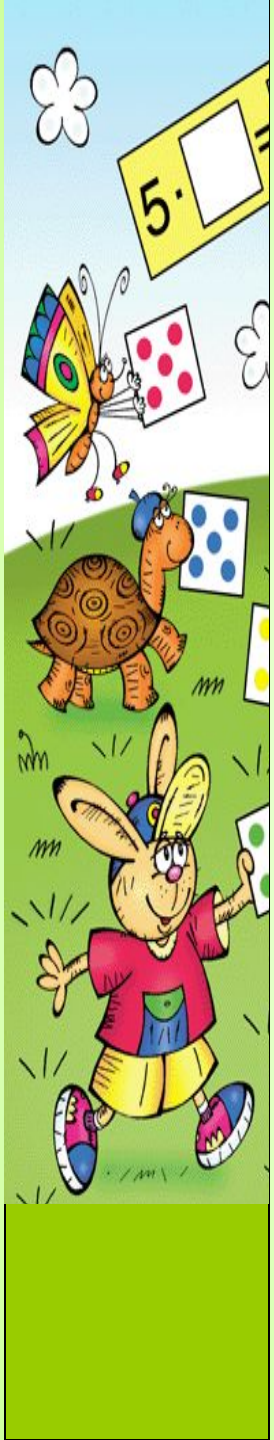

Математика «Гармония» 2 класс

Метр

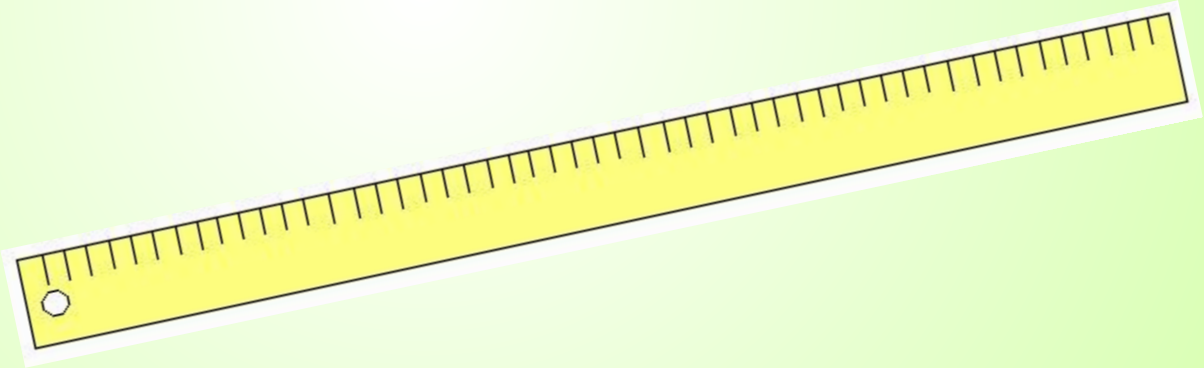

Соотношение единиц длины.

Наш девиз:

«За всякое дело берись умело»

Молодцы

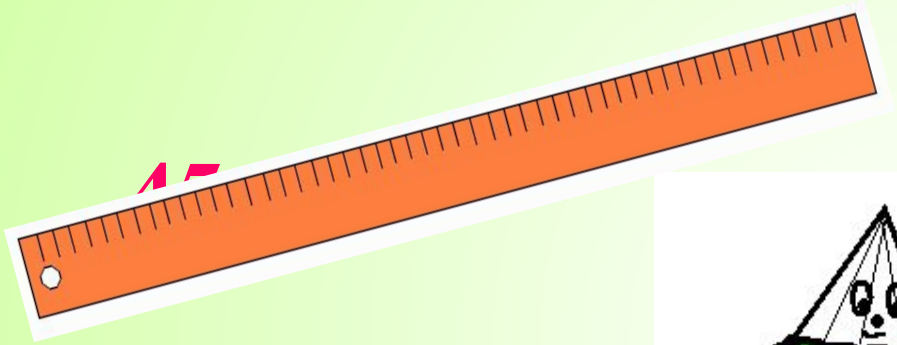

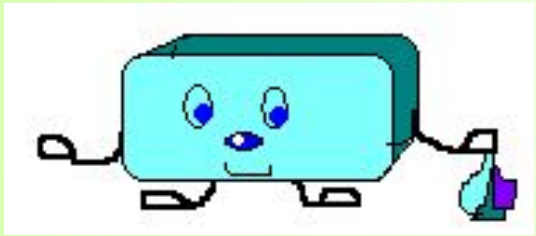

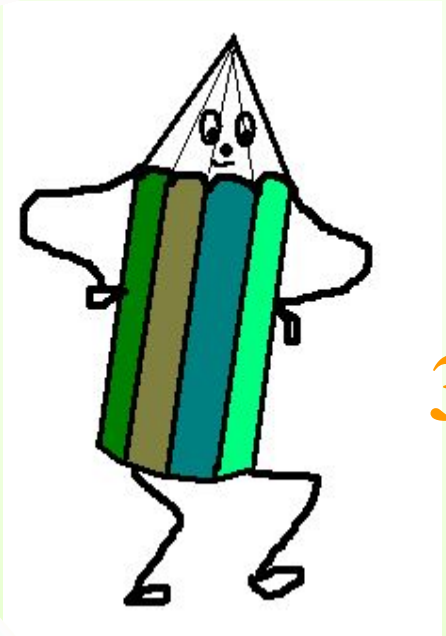

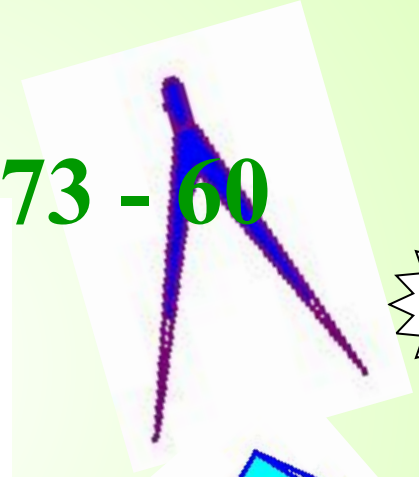

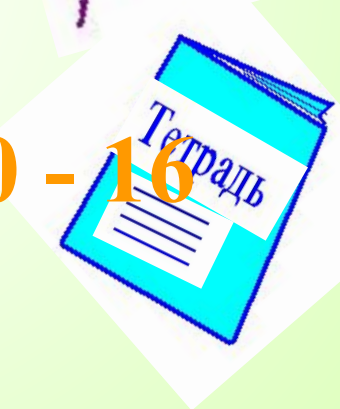

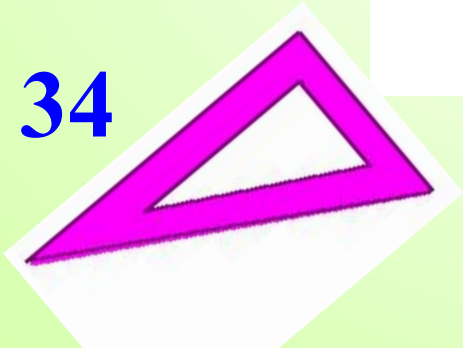

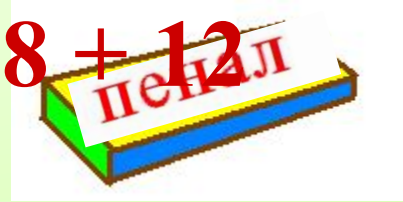

73 - 60

30 - 16

60 - 34

38 + 12

22

57

26

13

14

50

13, 14, 22, 26, 50, 57

1дм3см;14 мм; 22 см;

2 см 6мм;

50 мм; 5дм7см

Измерить длину

1 группа – рабочей тетради;

2 группа – дневника;

3 группа – карандаша;

4 группа – пенала;

Тема урока:

"Метр. Соотношение единиц длины"

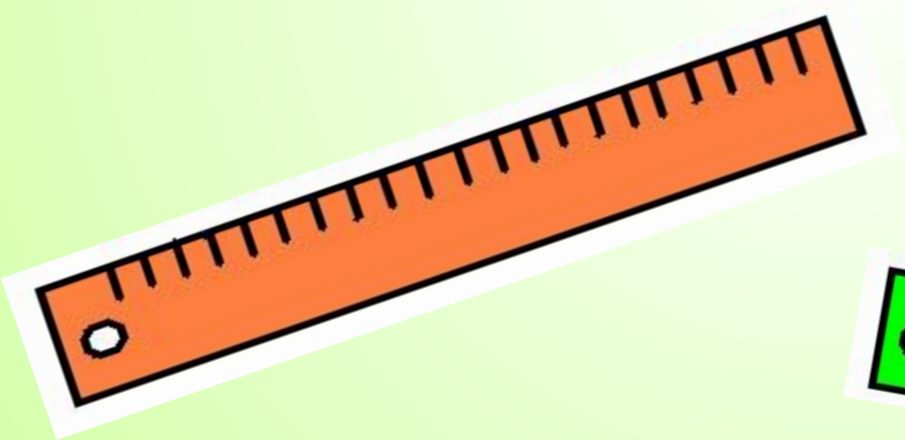

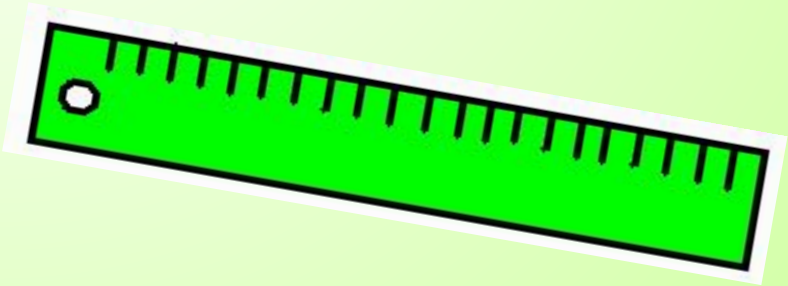

План действий

1) Определить соотношение метра с дециметром и сантиметром.

2) Найти информацию о метре:

- как записывается эта единица в математике;
- познакомиться с разными моделями метра;

3) Выбрать наиболее удобный инструмент для измерения длины крышки ученического стола.

План действий

1) Найти информацию о метре:

- как записывается эта единица в математике;
- познакомиться с разными моделями метра;

2) Определить соотношение метра с дециметром и сантиметром.

3) Выбрать наиболее удобный инструмент для измерения длины крышки ученического стола.

Древние единицы измерения:

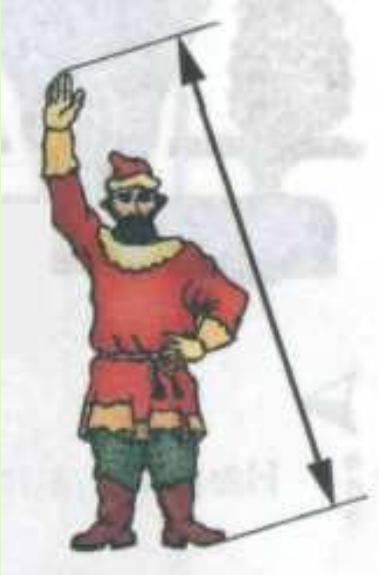

Косая сажень

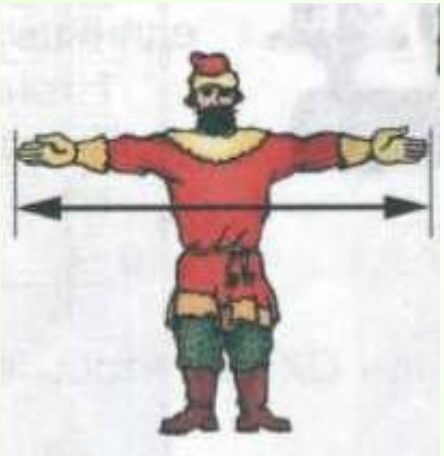

Маховая сажень

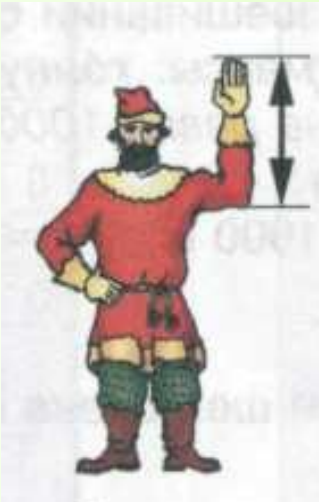

Локоть

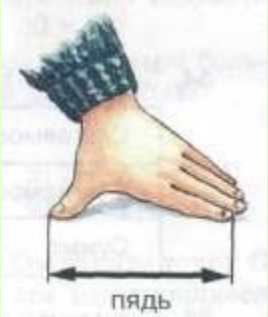

Пядь

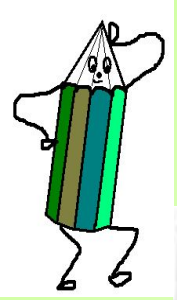

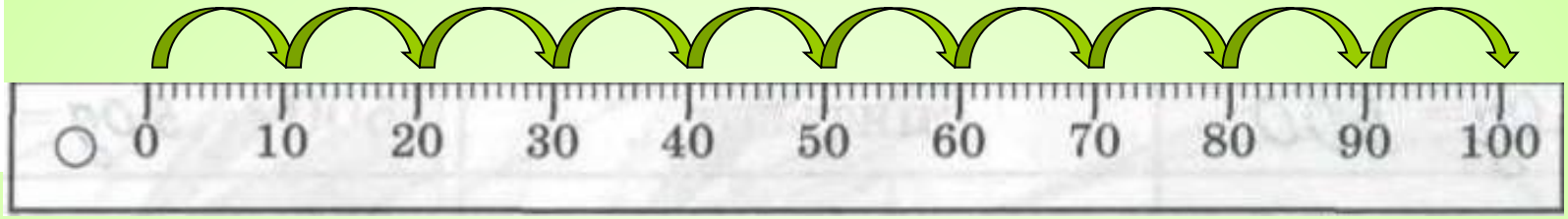

1М = 10 дм

100 см

Пришло время отдохнуть!

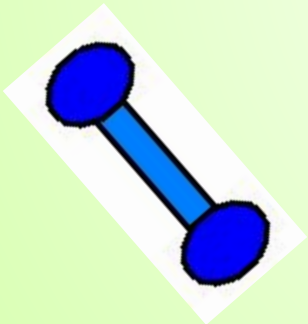

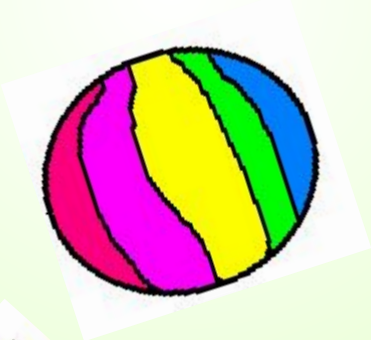

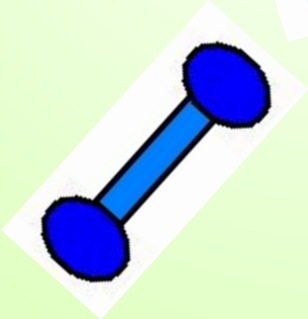

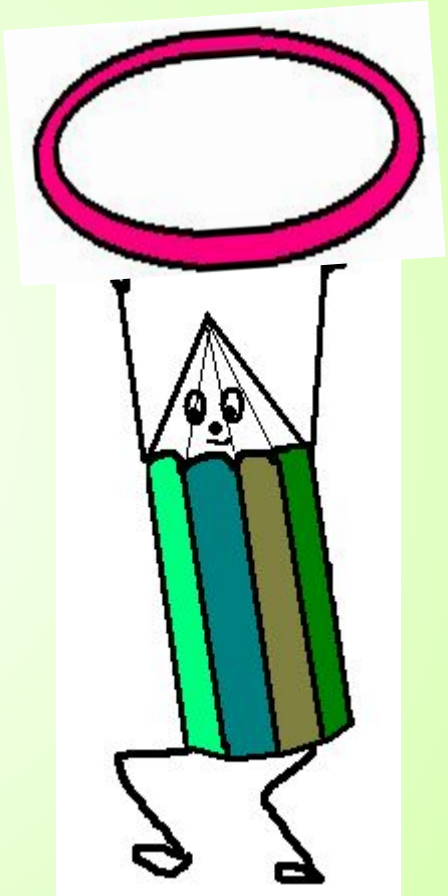

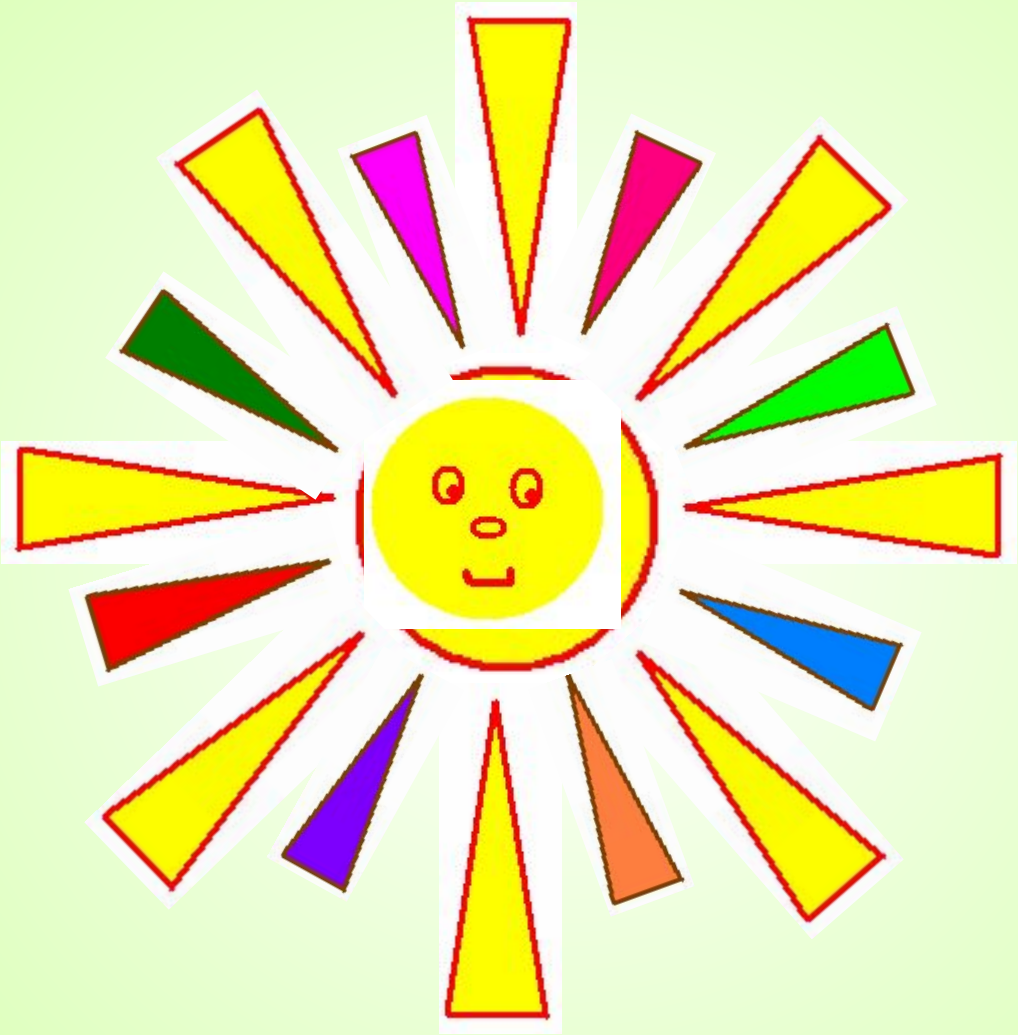

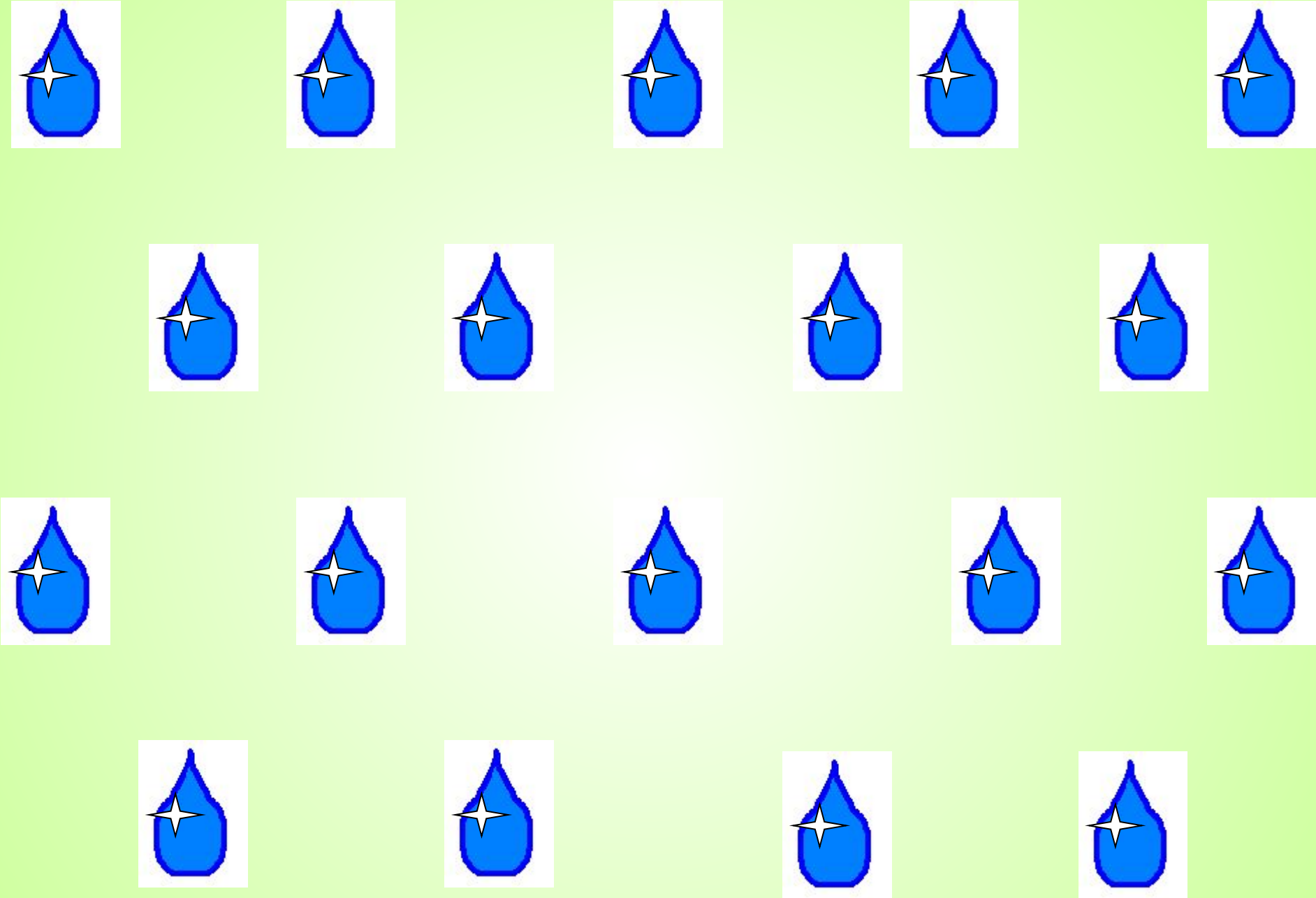

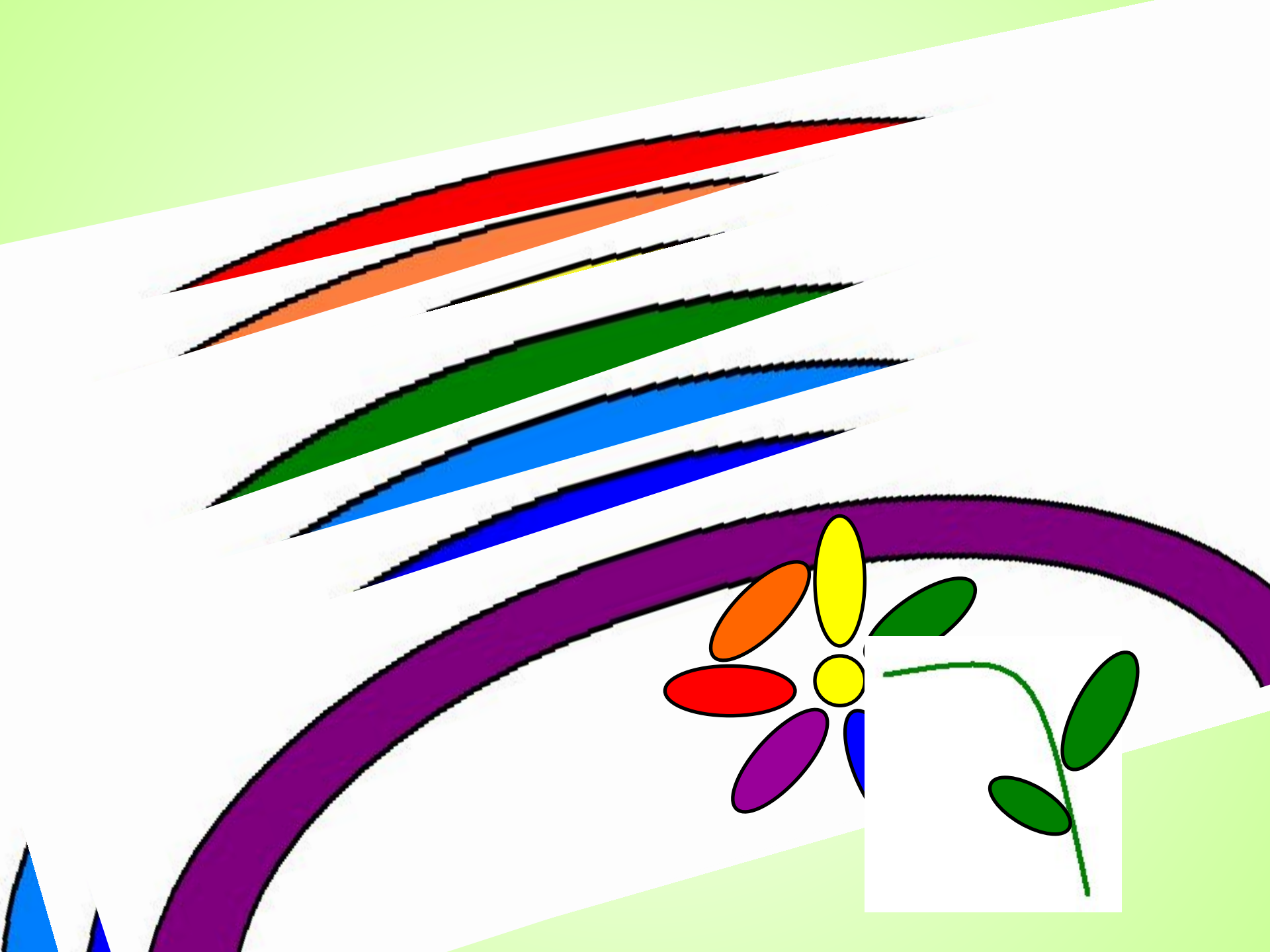

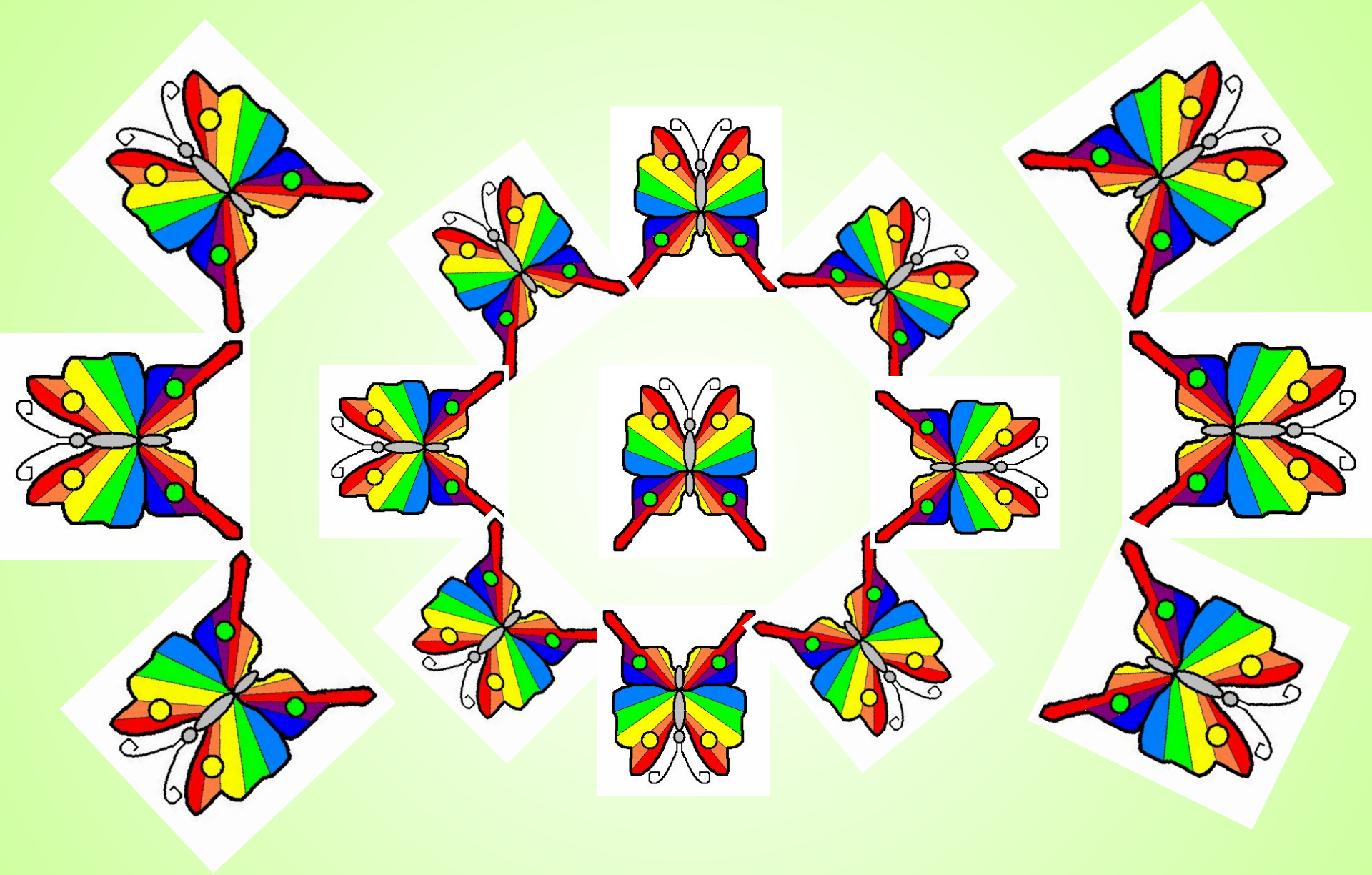

Берегим зрение

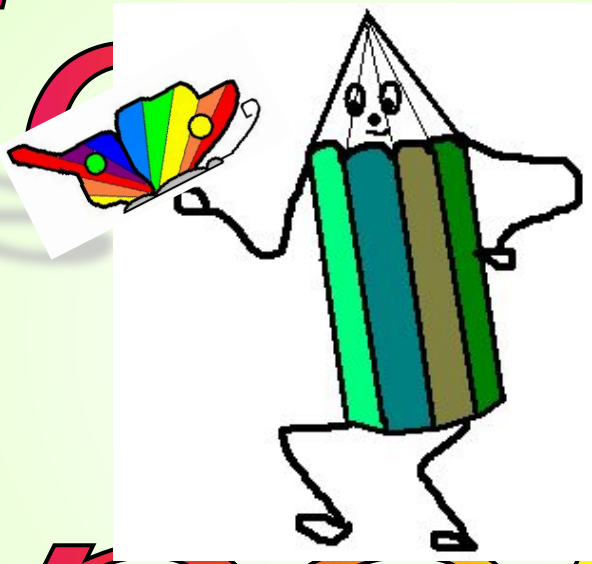

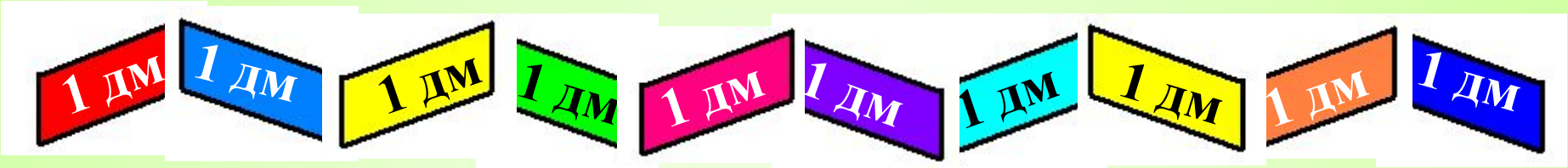
1 дм
1 дм
1 дм
1 дм
1 дм
1 дм
1 дм
1 дм
1 дм
1 дм

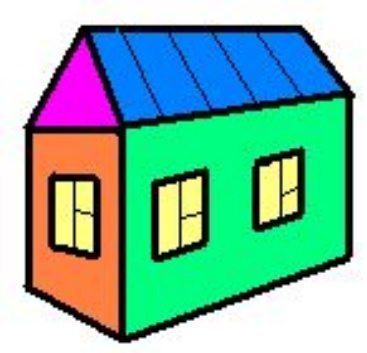

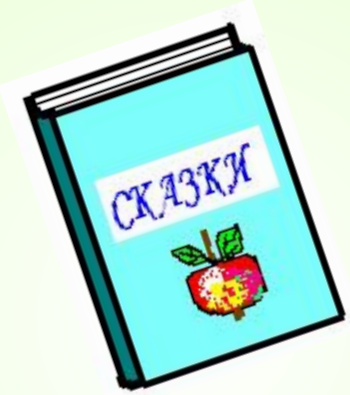
СКАЗКИ

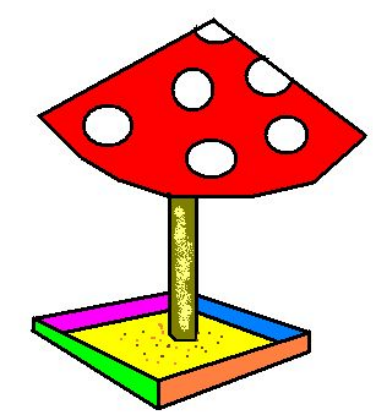

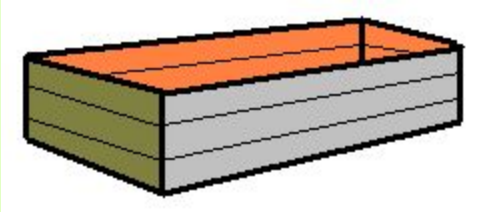

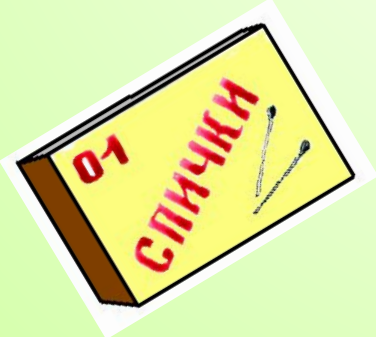
01
СПИЧКИ

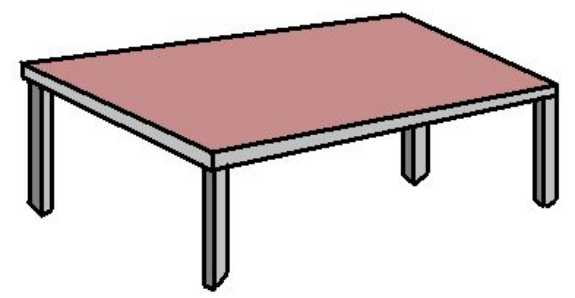

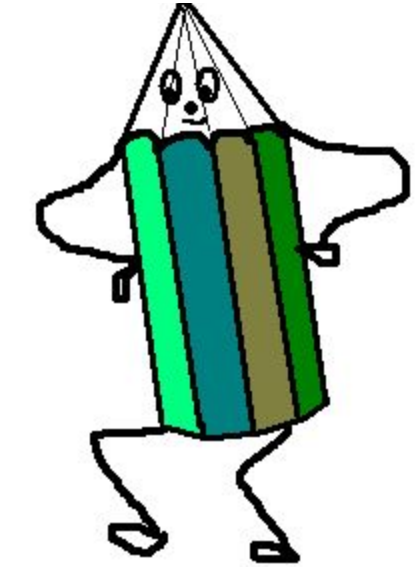

Вырази в метрах:

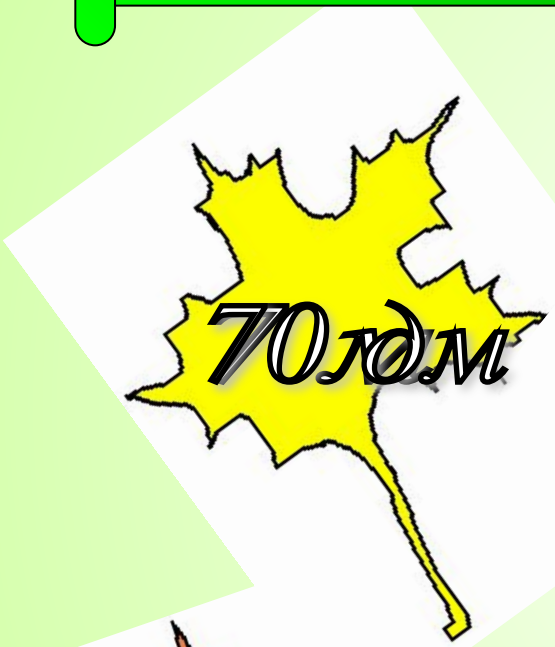

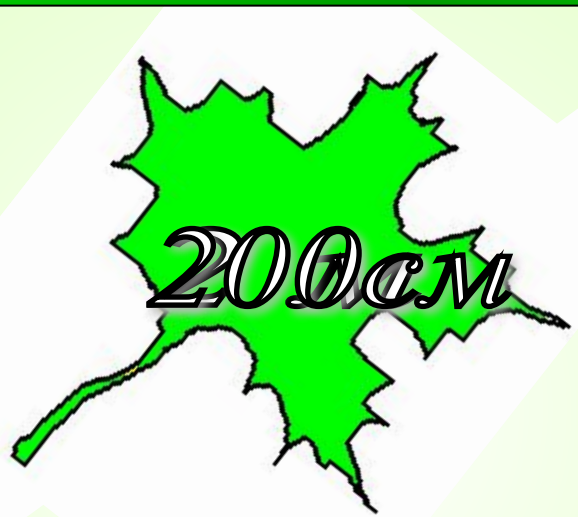

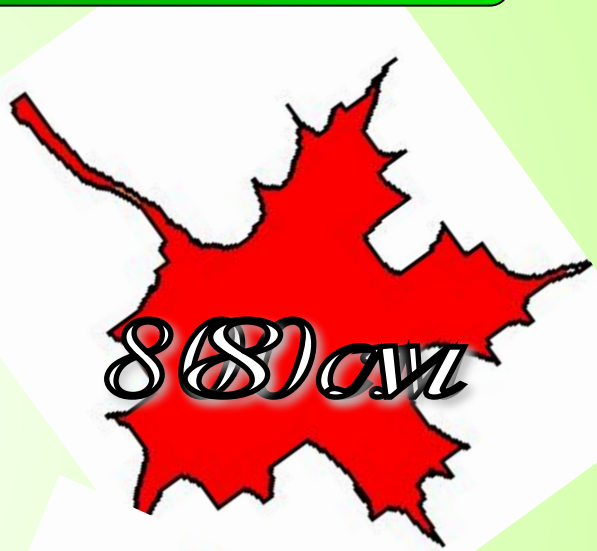

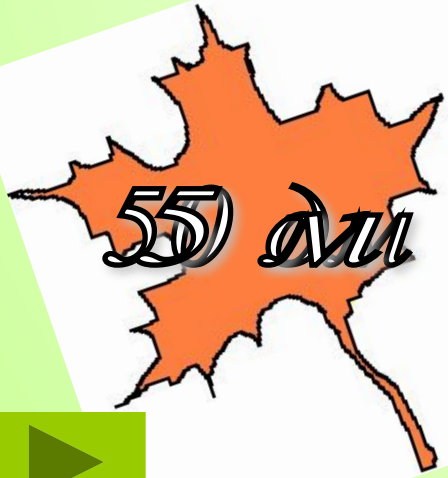

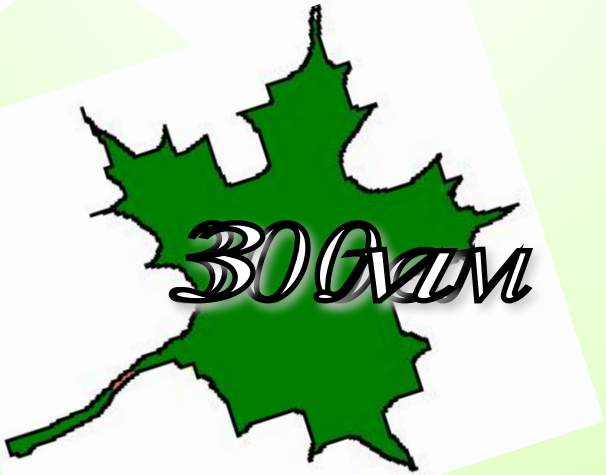

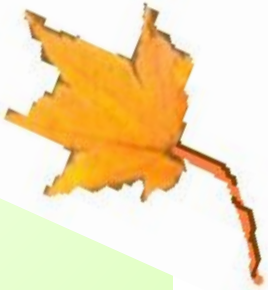

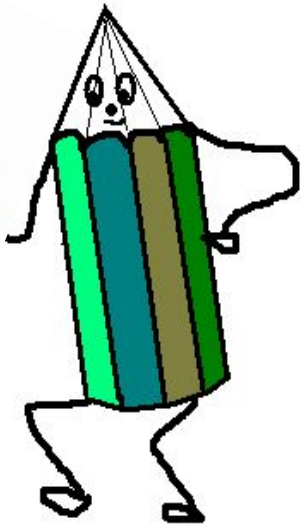

Домашнее задание:

1)Выполнить задание из учебника: стр. 49 № 166
2) Определить длину и ширину ковра прямоугольной формы для своей комнаты. Найти его периметр.

Молодцы