урок физики в 8 классе
учитель: Козлова О.П.
МОАУ «Кировская СОШ»
Кваркенского района.
2015г.

Чудный дар природы вечной,
Дар бесценный и святой,
В нём источник бесконечный
Наслажденья красотой.
Солнце, небо, звёзд сиянье,
Море в блеске голубом –
Всю природу и созданья
Мы лишь в свете познаём.

Верны ли утверждения:

1) свет-это излучение, которое воспринимается глазом.
2) световой луч- это кривая, по которой распространяется свет.
3) тела, от которых исходит свет, являются источниками света.
4) мы видим предметы только когда они освещены.
5) образование тени не служит доказательством прямолинейности распространения света.
6) излучение, идущее от источника света, попав на предмет, меняет своё направление и попадает нам в глаза.

Что общего на картинках?

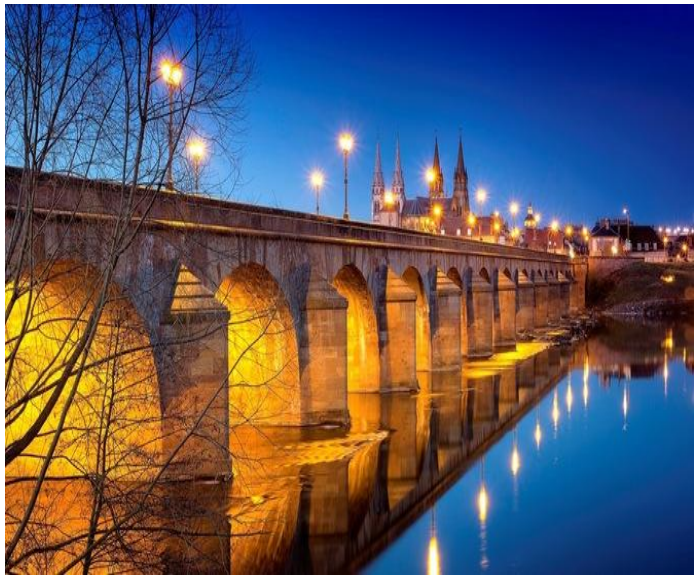

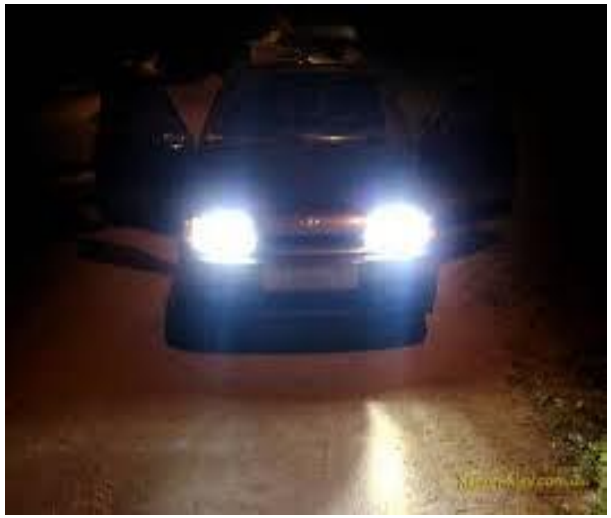

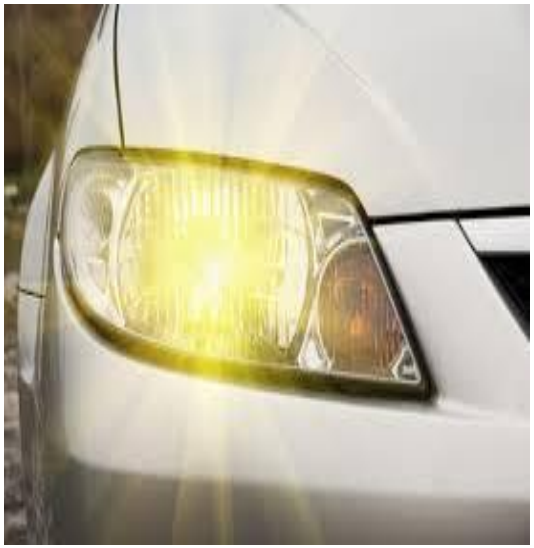

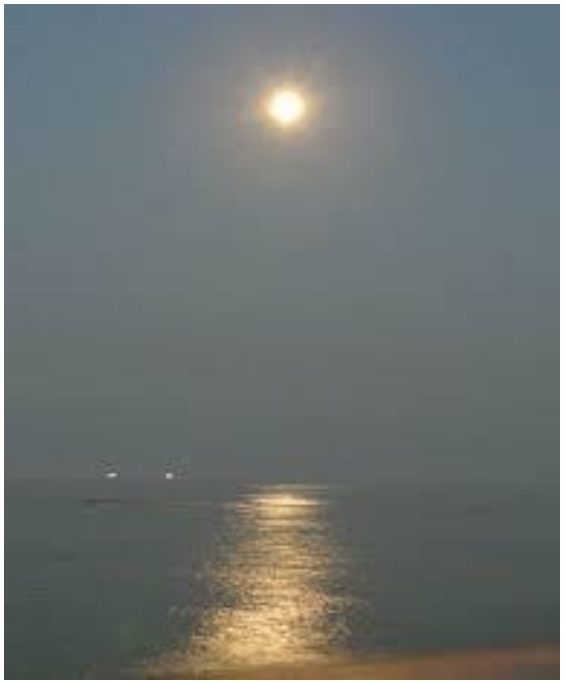

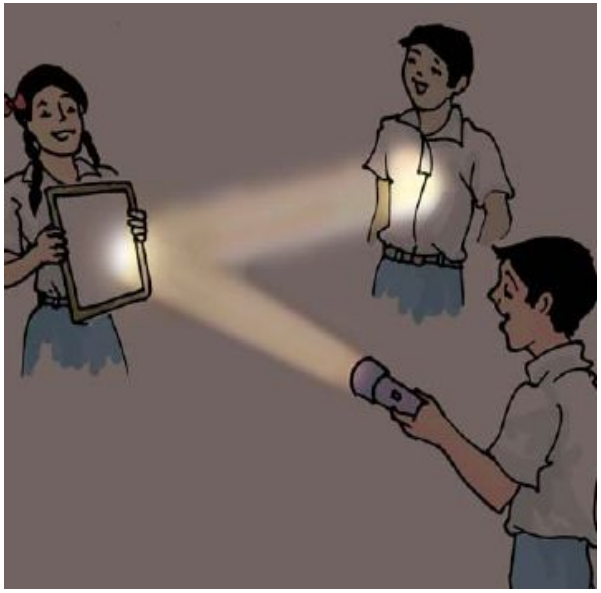

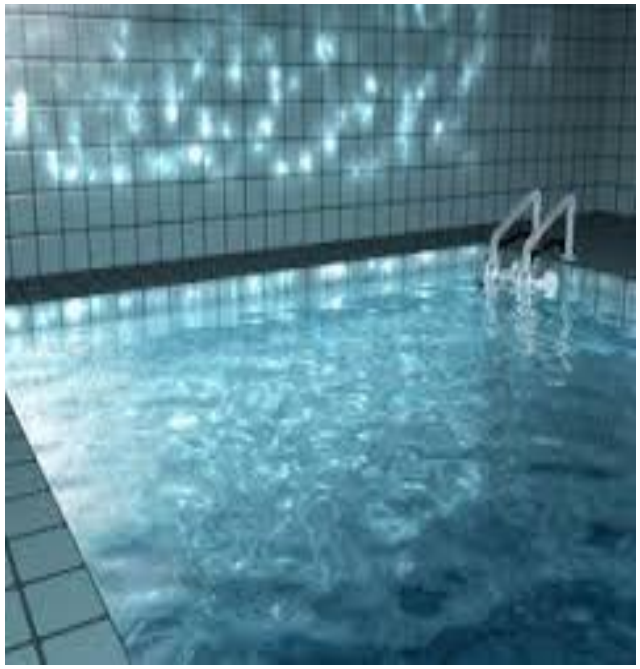

Найдите ошибку

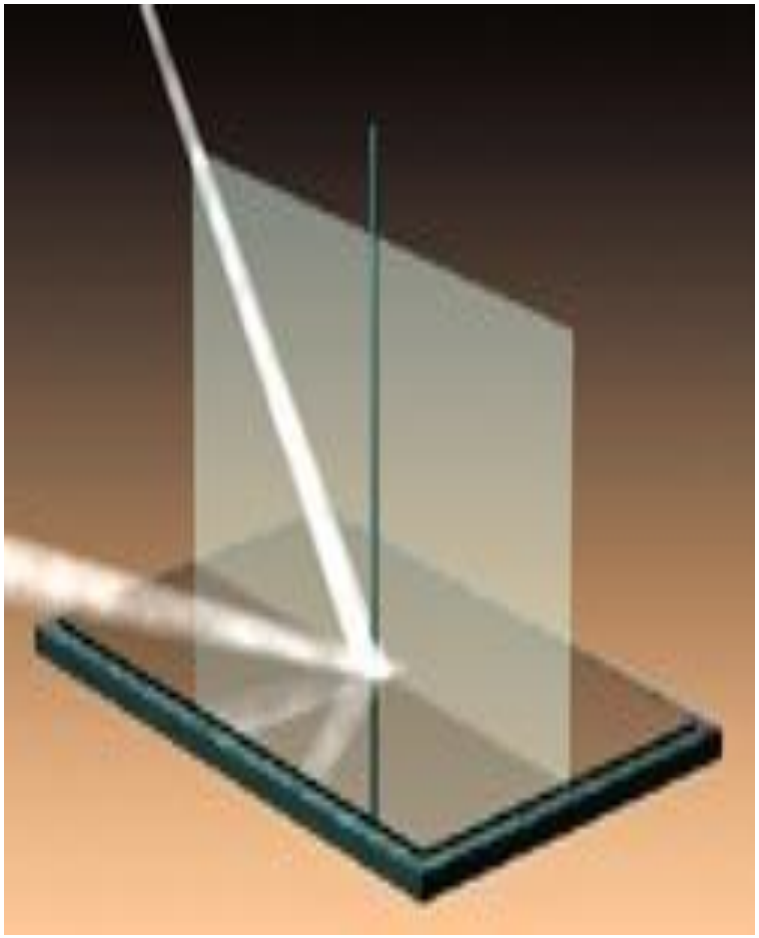

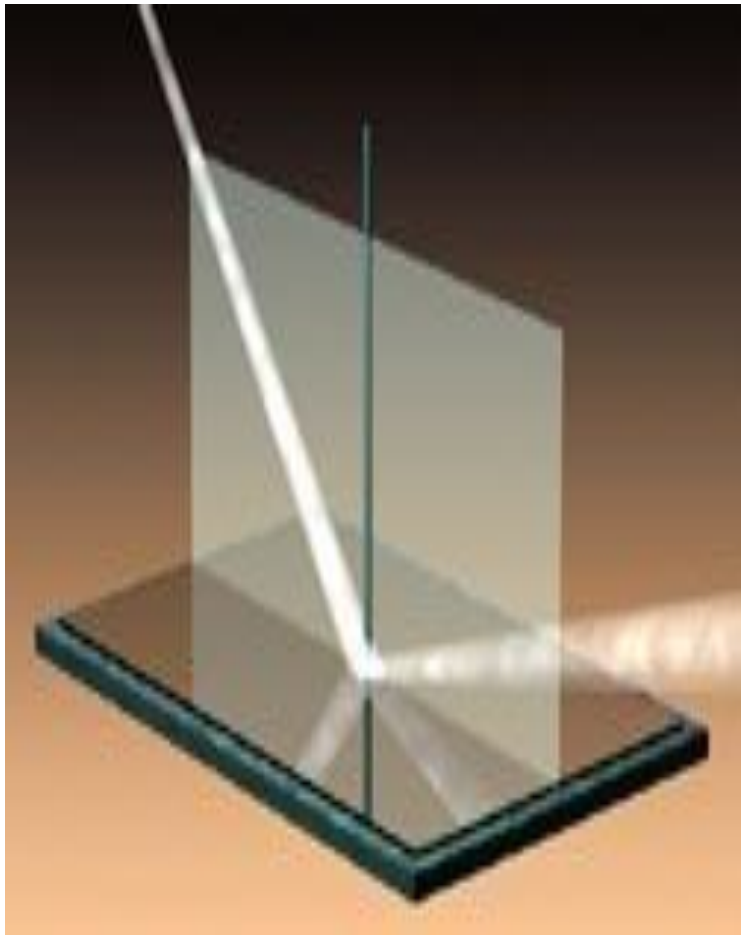

Что хотели бы мы знать?
С чем сегодня познакомимся?
Какая тема будет нашего занятия?

Отражение света. Законы отражения.

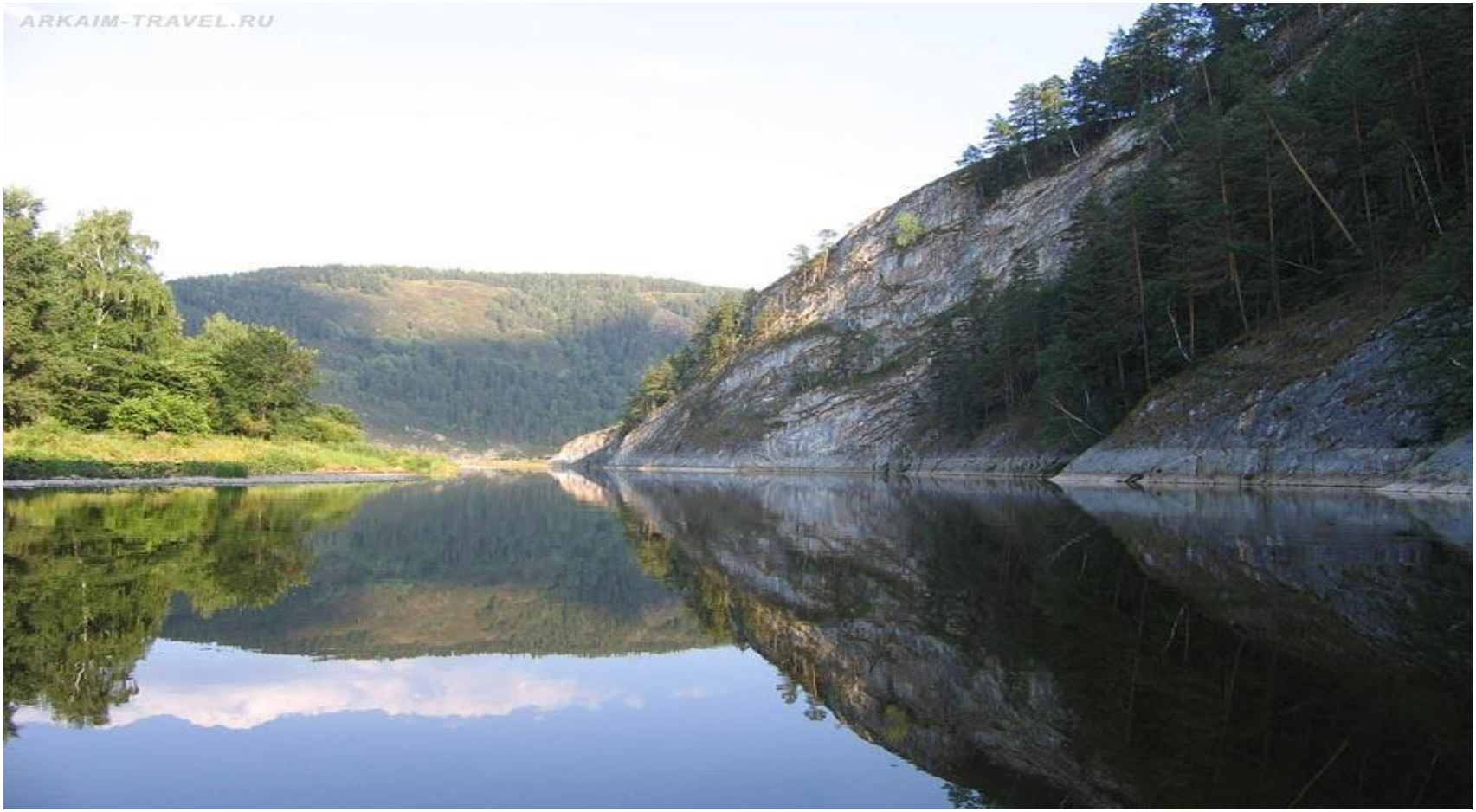

Зеркальное отражение

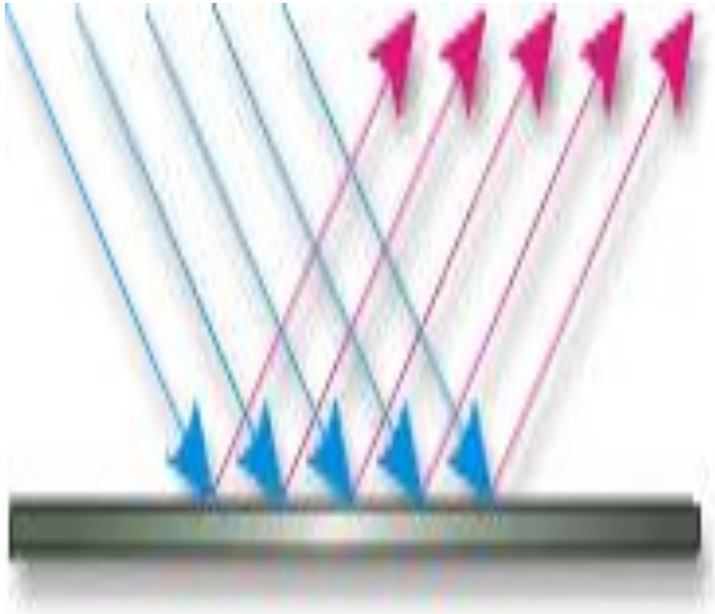

Рассеянное (диффузное) отражение

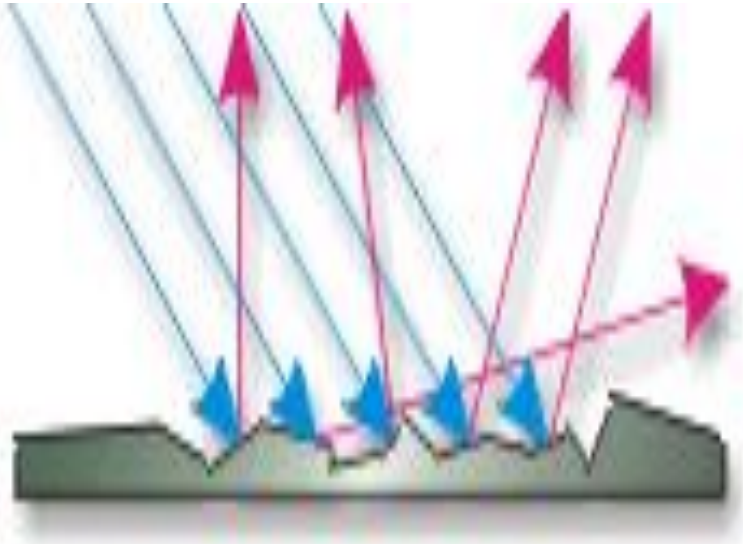

Угол падения

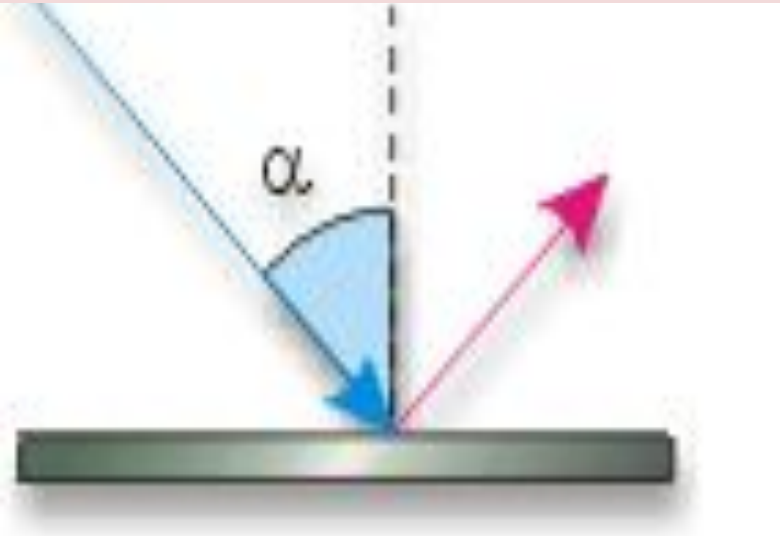

- ***Углом падения*** *луча назовем угол между падающим лучом и перпендикуляром к отражающей поверхности в точке излома луча (угол α).*

Угол отражения

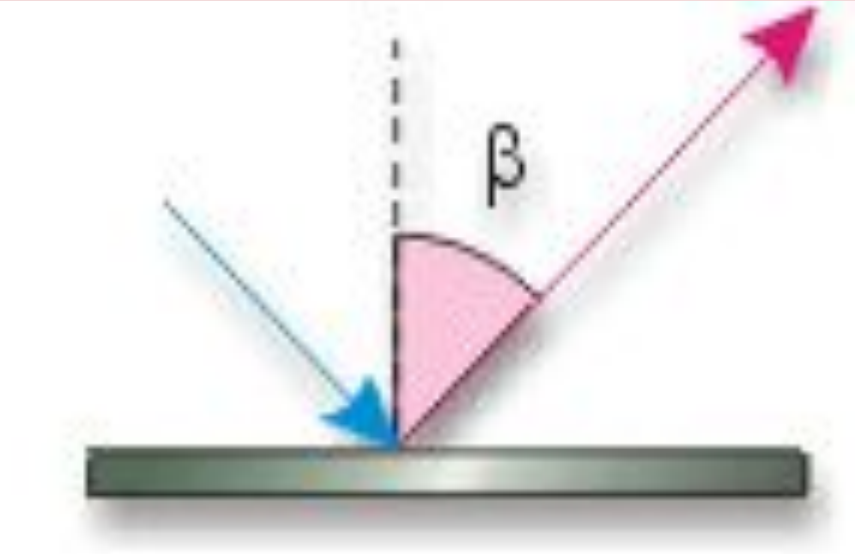

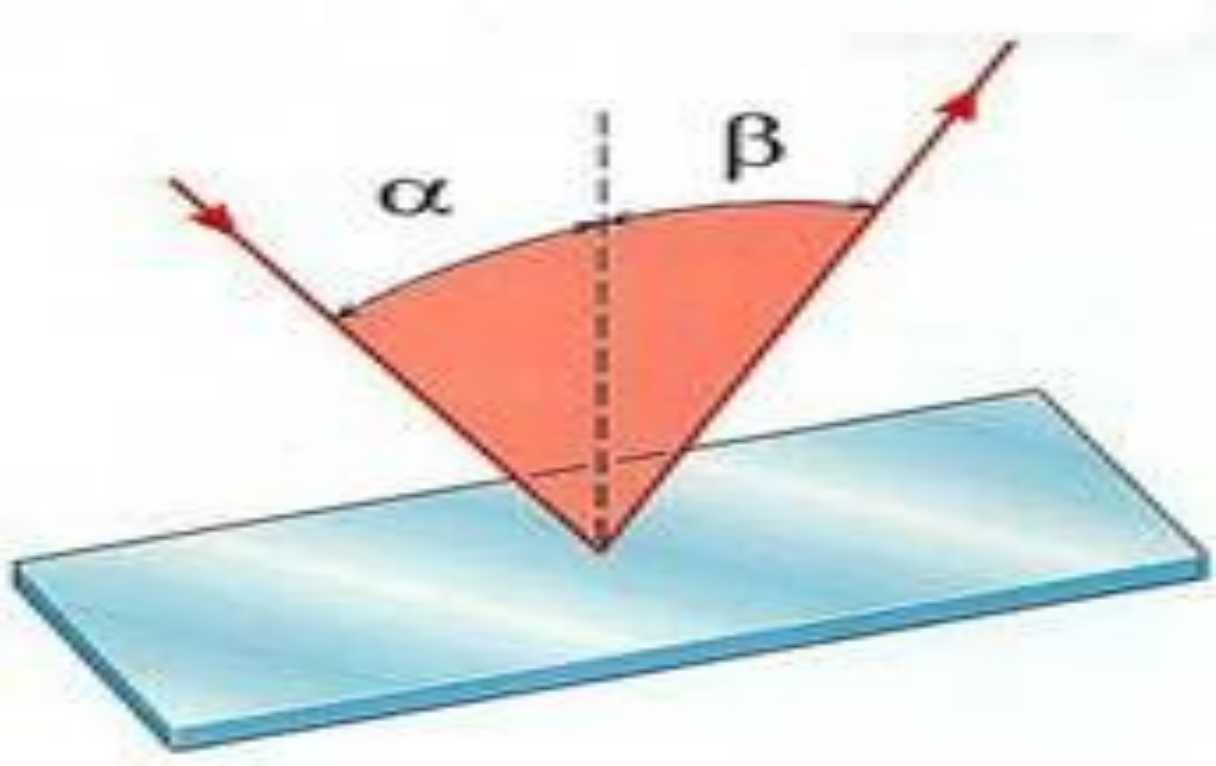

- ***Углом отражения*** *луча назовем угол между отраженным лучом и перпендикуляром к отражающей поверхности в точке излома луча (угол β).*

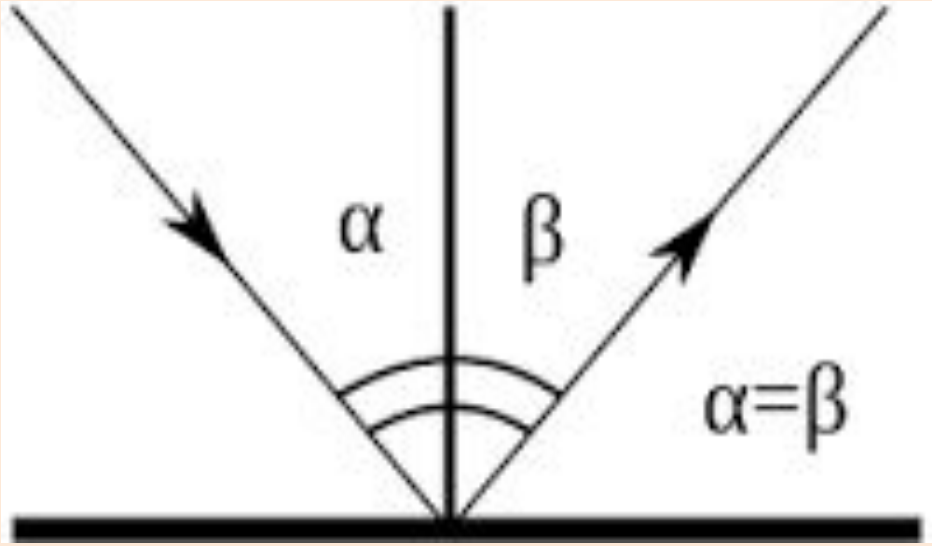

α
β

α
β
α=β

Законы отражения света

- ***Луч падающий, луч отраженный и перпендикуляр к отражающей поверхности всегда лежат в одной плоскости.***
- ***Угол падения равен углу отражения.***

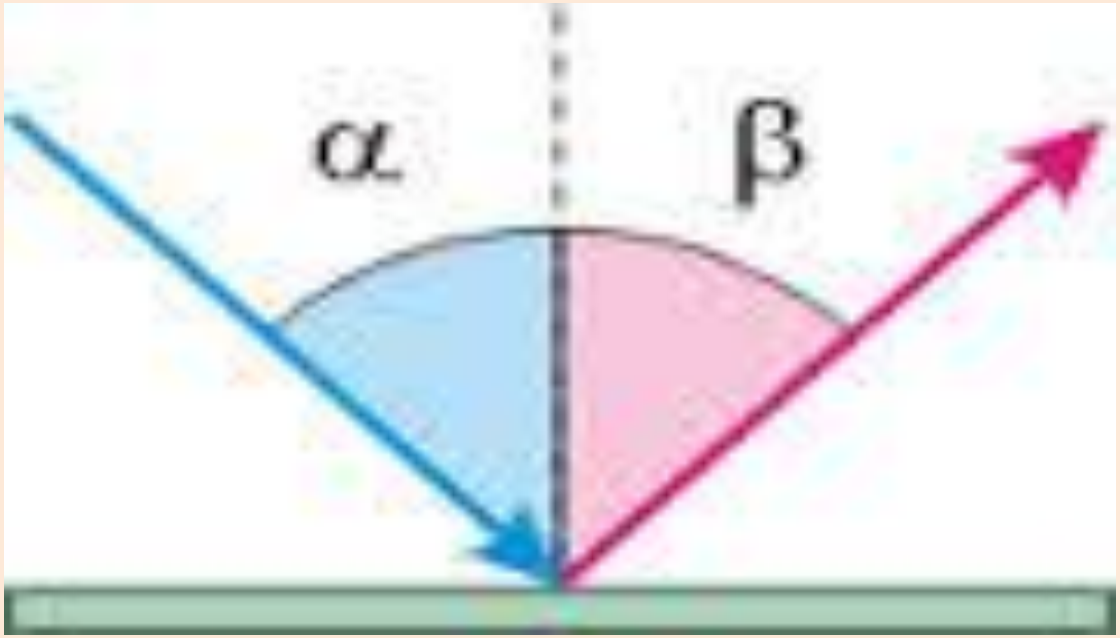

Реши задачу:

$\alpha + \beta = 90°$ $\alpha = ?$ $\beta = ?$

Реши задачи:

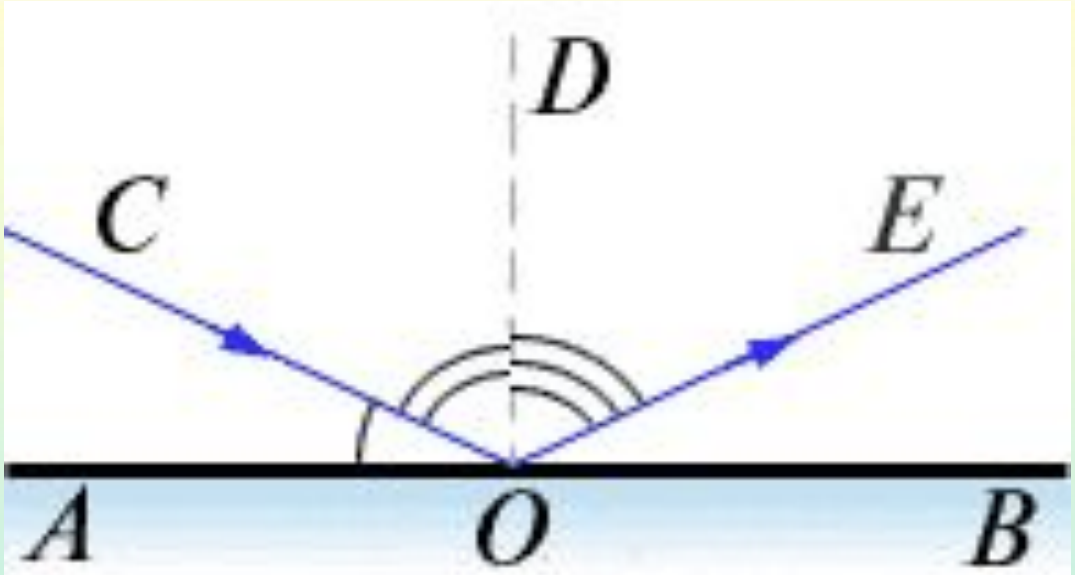

Дано:

$\angle AOC = 30^o$

$\angle DOE - ?$

© ООО «Кирилл и Мефодий»

Постройте дальнейший ход луча при зеркальном отражении

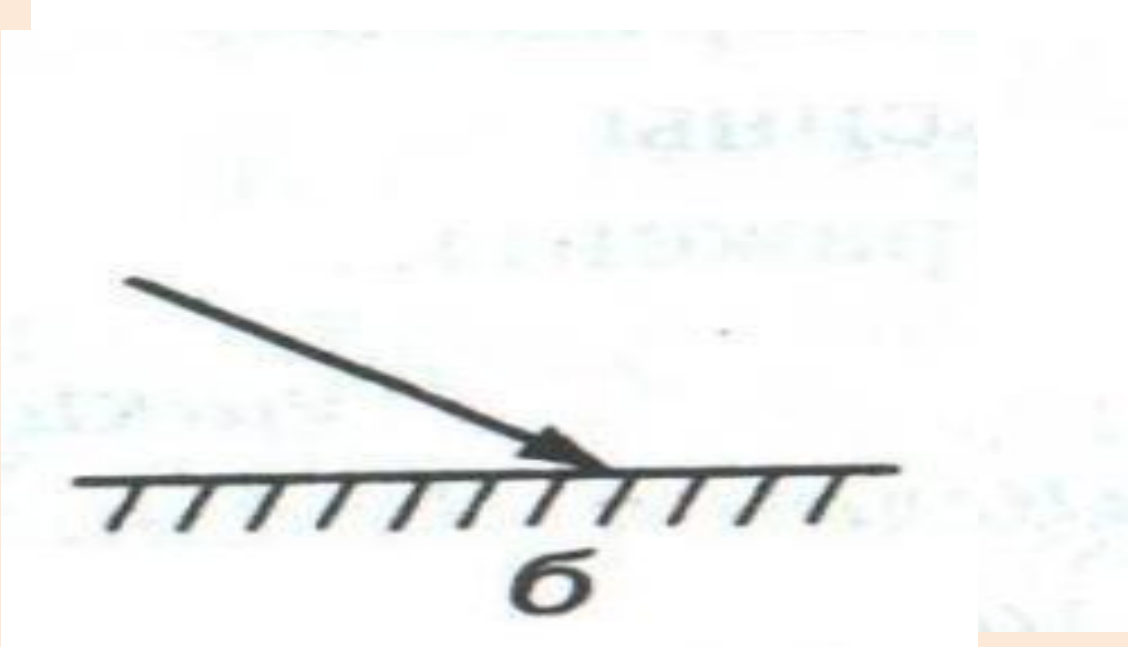

Спасибо за урок.

Д/З: §63; ?; Упр.30(1)