Урок геометрии.

Углы. Их виды. Смежные и вертикальные углы

Автор: ***Валковская В.Н***
МОУ Ленинская сош.

Цели:

1.Научить учеников определять виды углов,
обозначать их.

2.Развивать практические навыки работы с чертежом.

3.Воспитывать эстетическое восприятие
Изучаемого материала , применение знаний из других областей.

Ворона каркнула… А угол здесь каков?

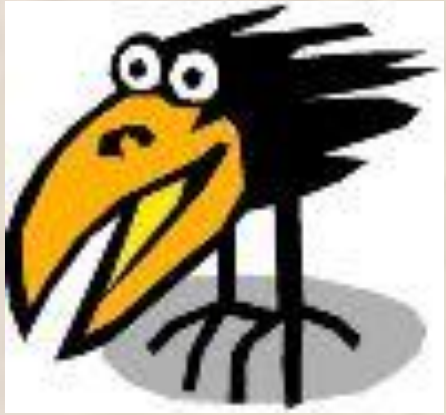

Экспресс-опрос №1. В обиходе часто встречается слово «угол».

-Что означает: «живой уголок?»

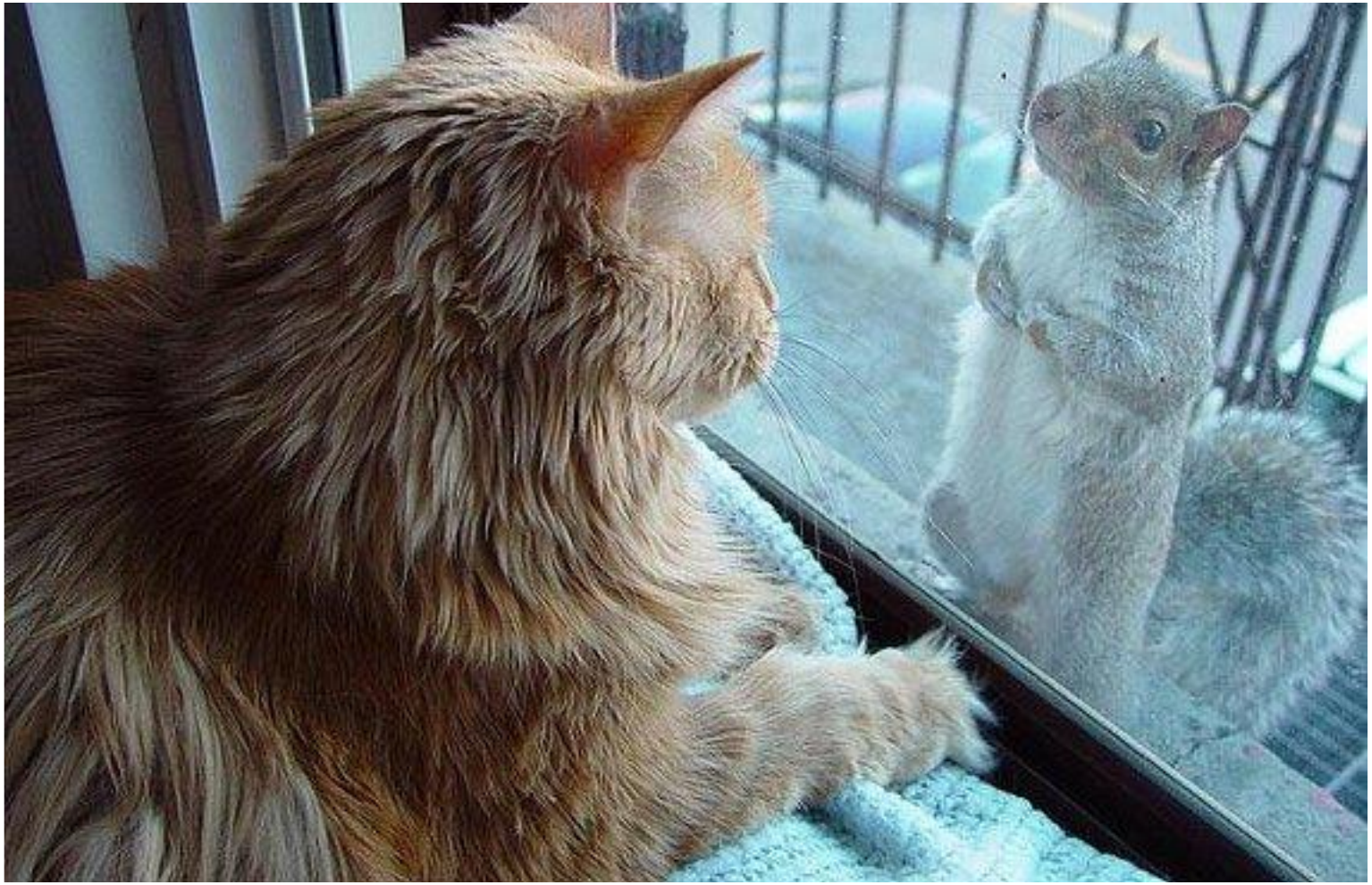

-Что означает: «мягкий уголок?»

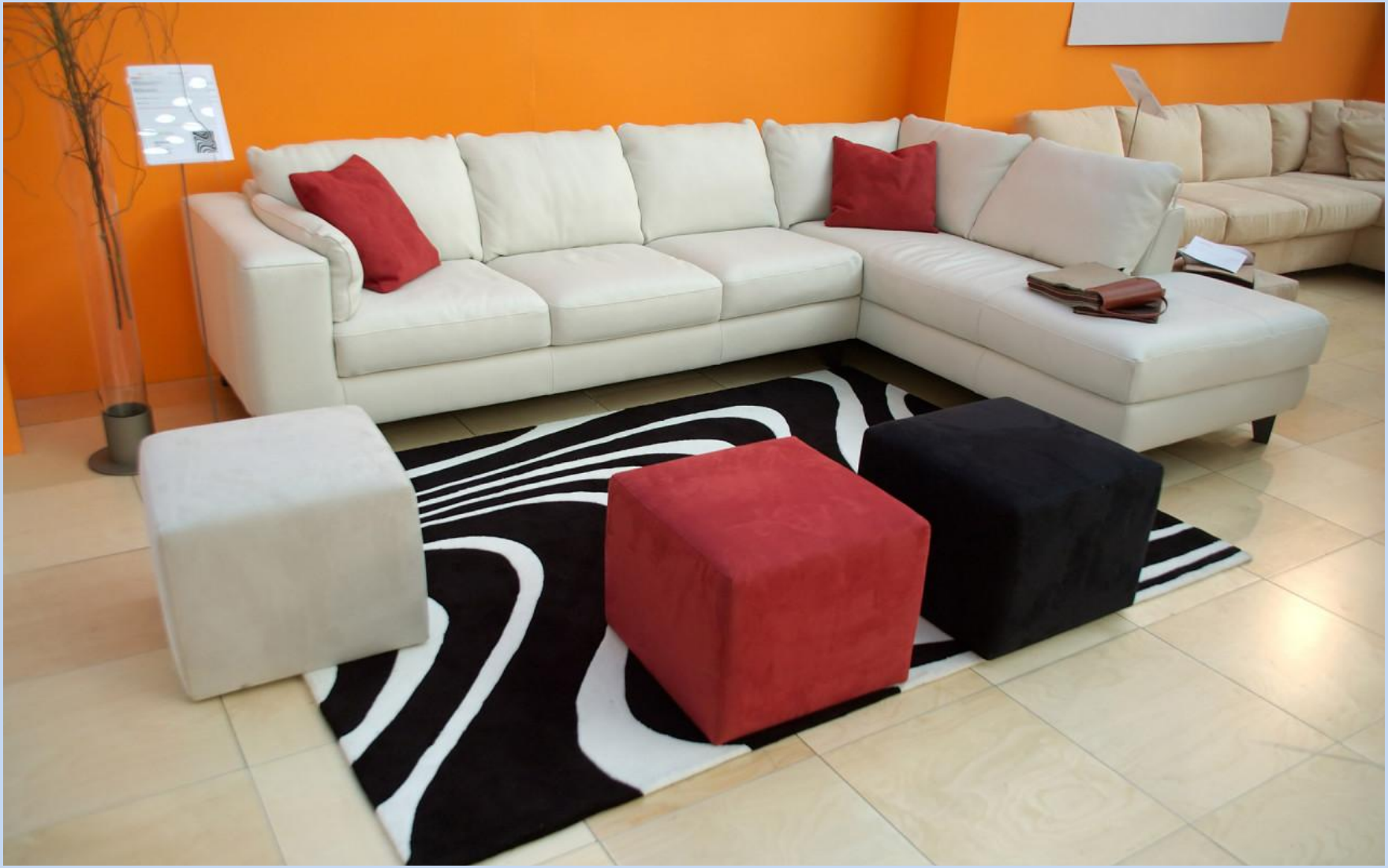

Как понять фразы.

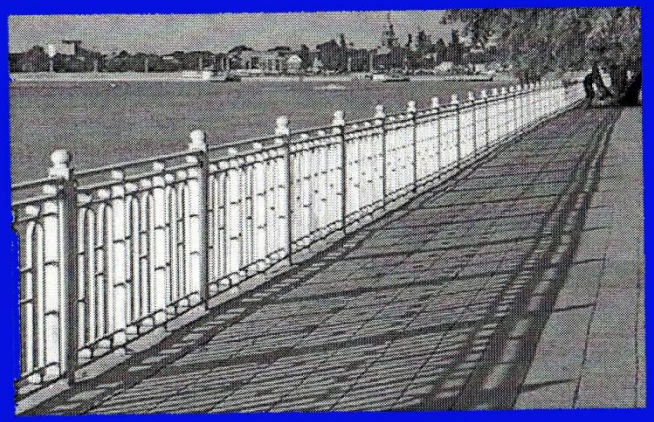

- «Угол зрения».

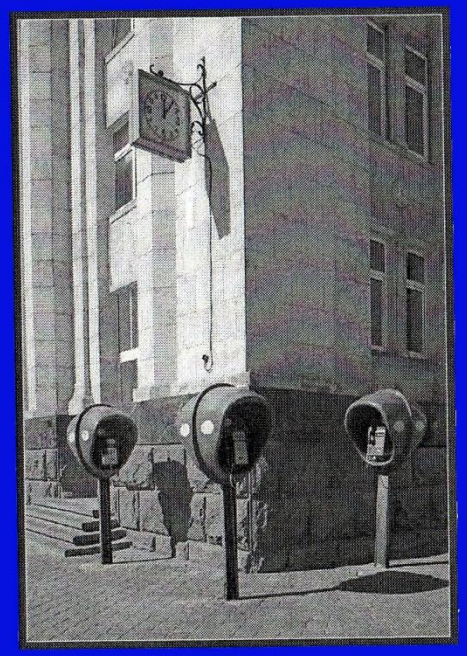

- Встретиться на углу».

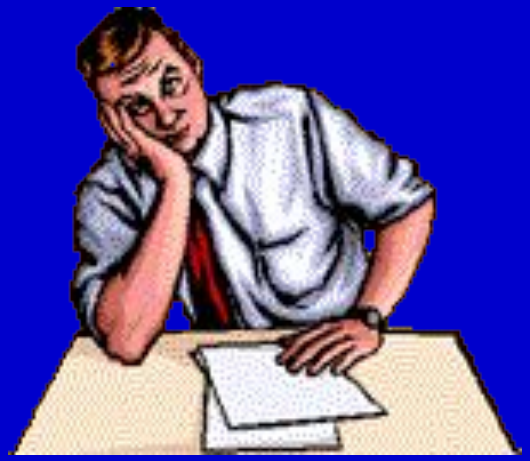

-"Зайти за угол?"

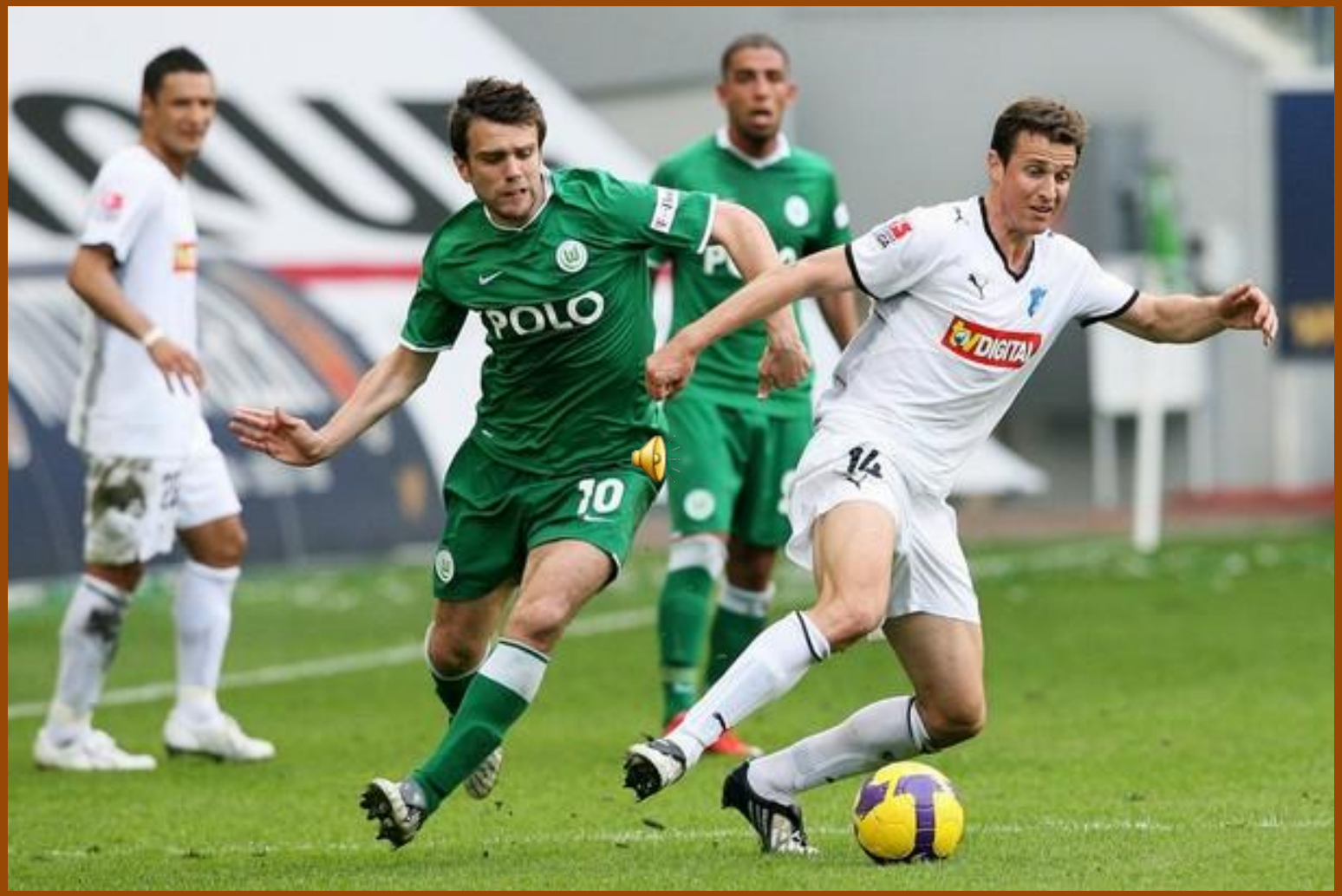

-«Пробили угловой?"

POLO
10
DIGITAL
14

Начальные геометрические сведения.

- ✔ Точка.
- ✔ Луч.
- ✔ Угол.

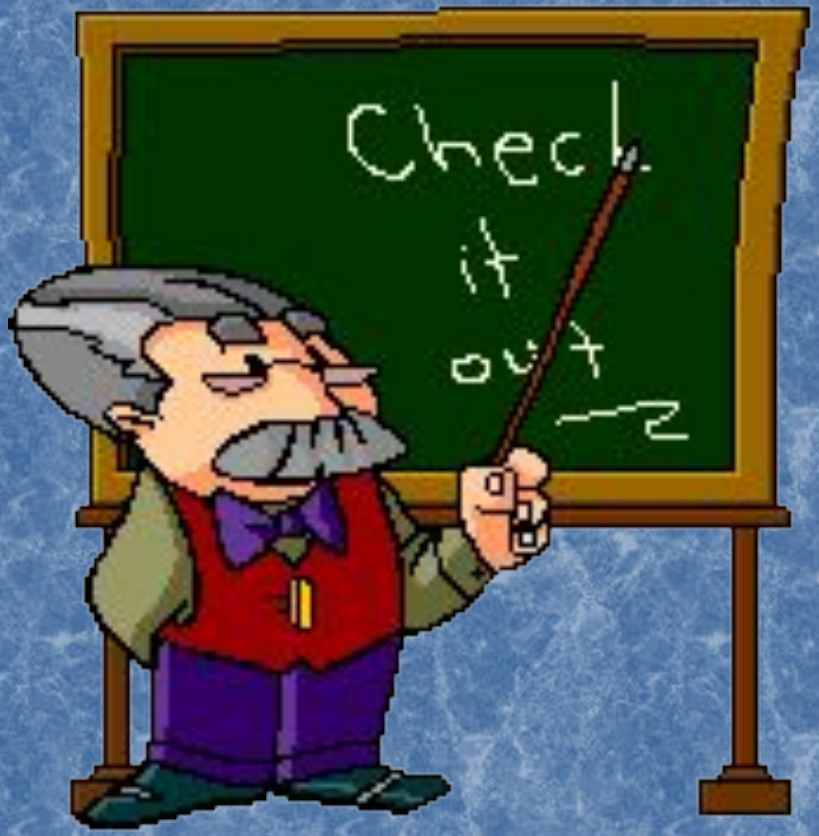

Точка.

• A

(Обозначается одной большой буквой).

Луч.

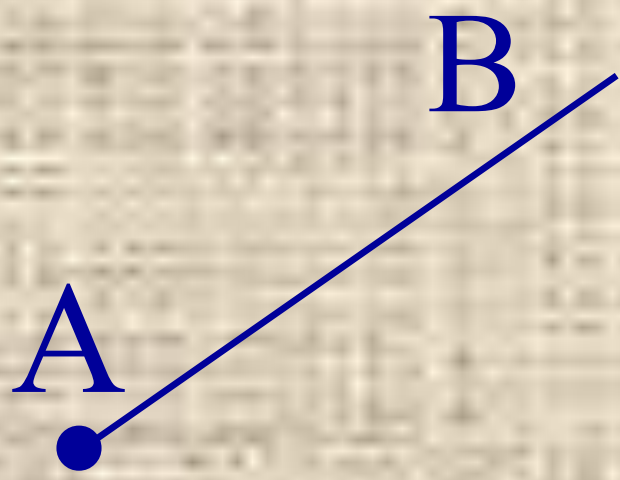

AB – луч.

Есть начало, нет конца!

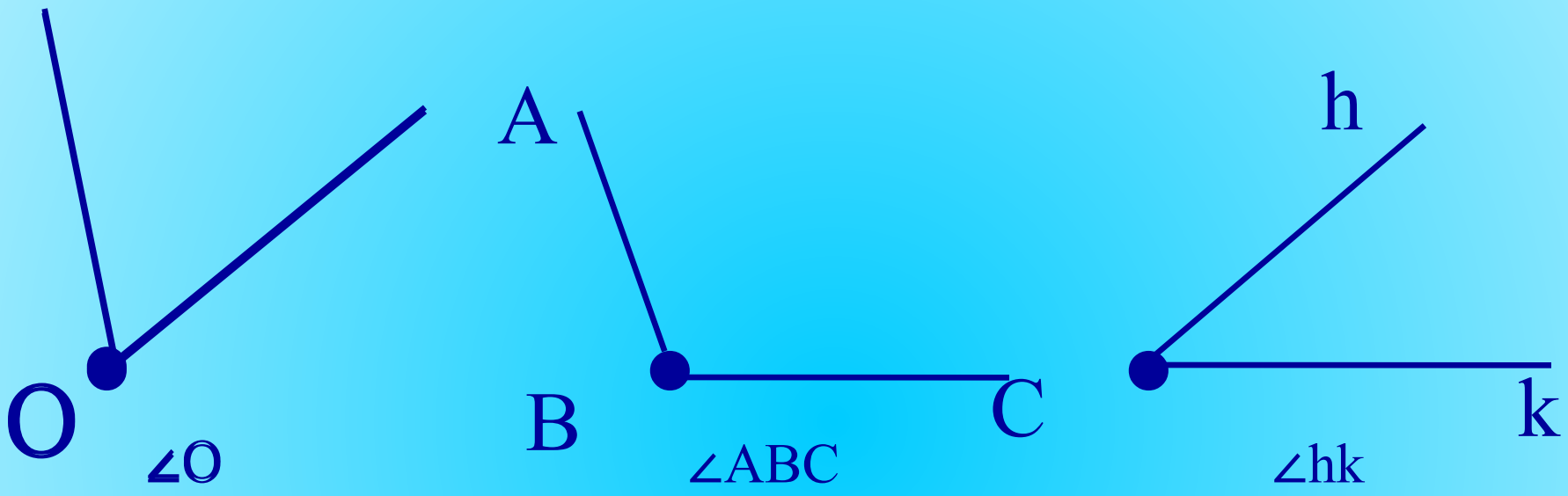

Угол – два луча, исходящих из одной точки.

1 градус – 1/180 часть развернутого угла.

- ✔ Развернутый угол.
- ✔ Острый угол.
- ✔ Прямой угол.
- ✔ Тупой угол.
- ✔ Смежные углы.
- ✔ Вертикальные углы.

Развернутый угол.

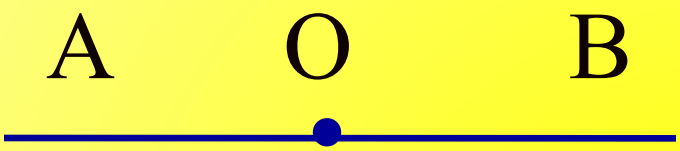

$\angle AOB$ – *развернутый.*

$\angle AOB = 180^0$

(стороны лежат на одной прямой).

Острый угол.

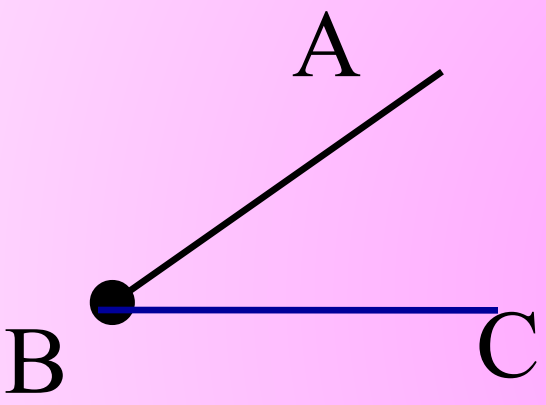

$\angle ABC$ – острый угол.

$\angle ABC < 90^0$

$0° < O < 90°$

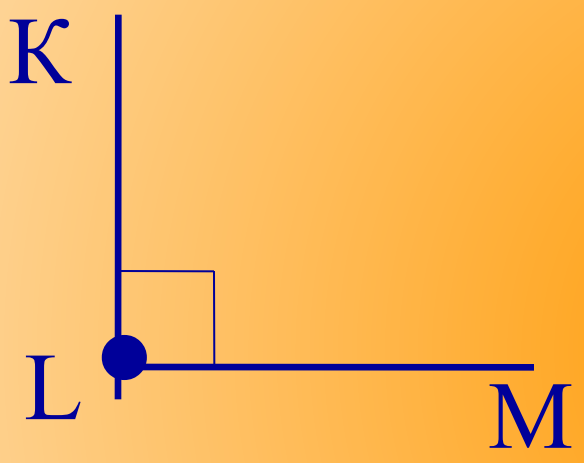

$\angle KLM$ – прямой угол.

$\angle KLM = 90^0$

П=90°

Тупой угол.

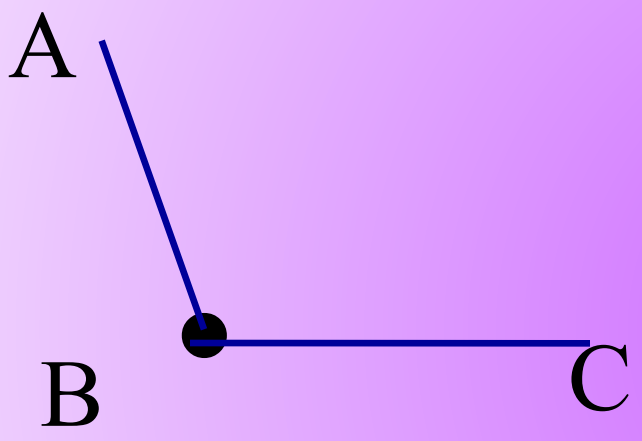

∠ABC – тупой угол.

$90^0 < ABC < 180^0$

$90° < T < 180°$

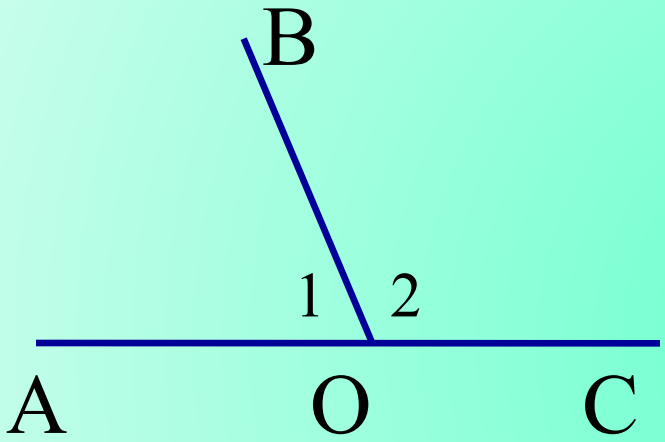

$\angle 1$ и $\angle 2$

$\angle AOB$ и $\angle BOC$

смежные углы.

$$\angle 1 + \angle 2 = \angle AOC$$

$$\angle 1 + \angle 2 = 180^0$$

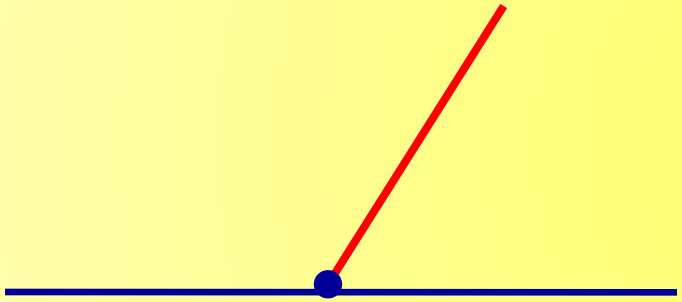

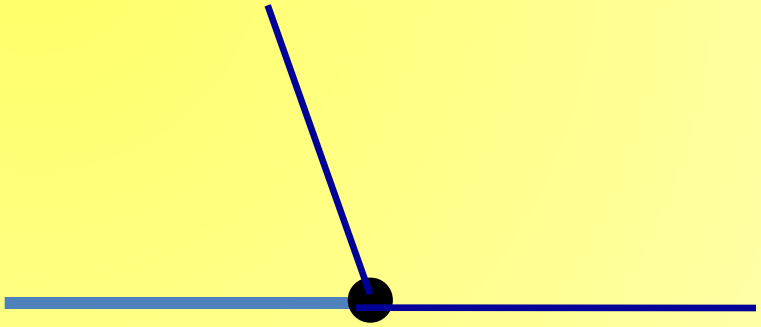

Пказать, как можно построить смежные углы(двумя способами).

Вертикальные углы.

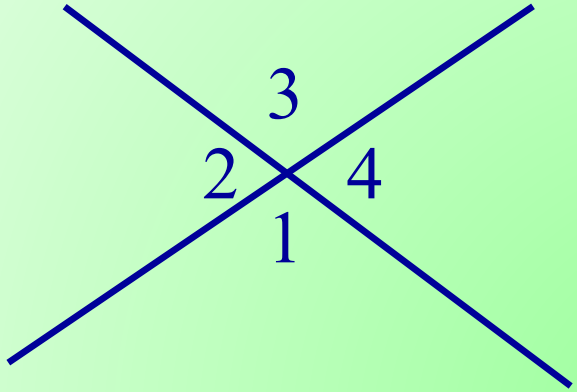

$\angle 1$ и $\angle 3$

$\angle 2$ и $\angle 4$

Вертикальные углы

$\angle 1 + \angle 2 = 180^0$

$\angle 1 + \angle 4 = 180^0$

$\angle 2 = \angle 4$

Вертикальные углы равны.

Как можно построить вертикальные углы (двумя способами)

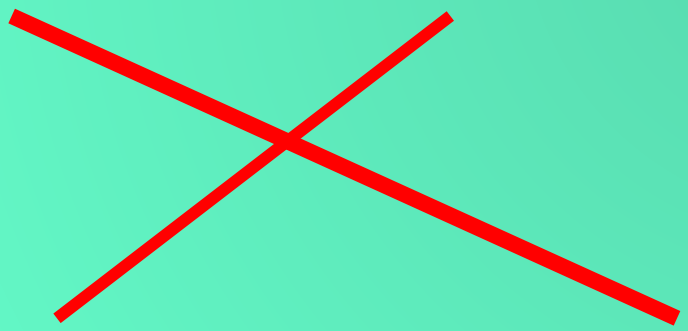

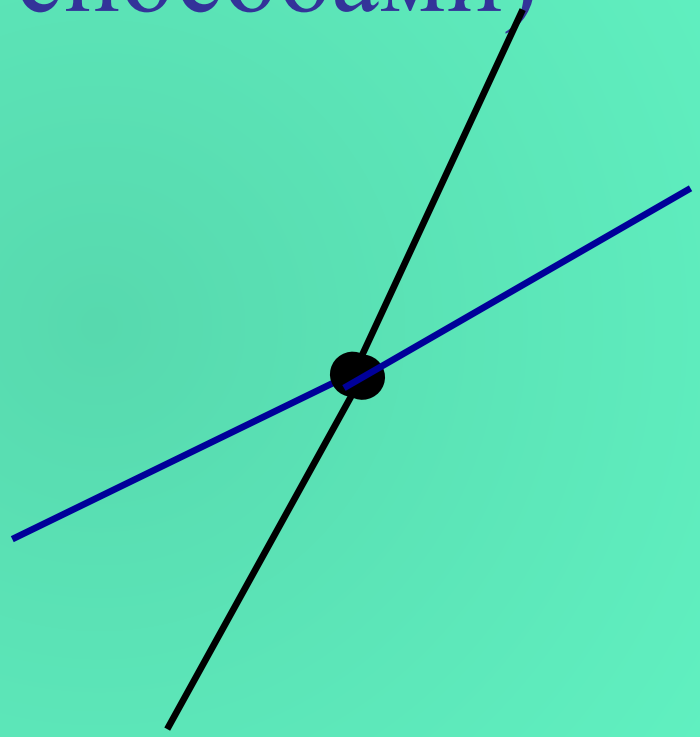

Экспресс-опрос №2
Какой предмет домашнего обихода даёт представление о вертикальных углах?

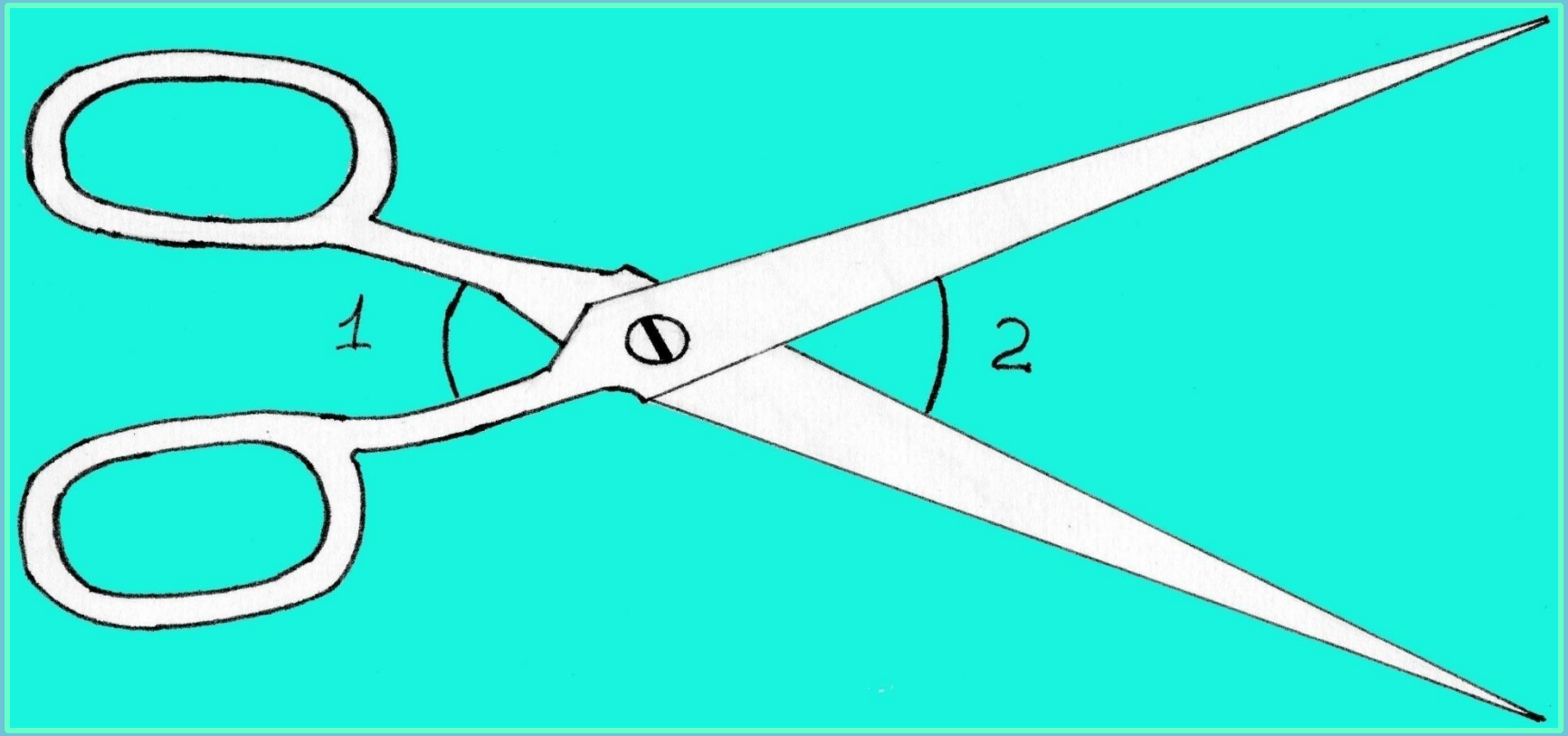

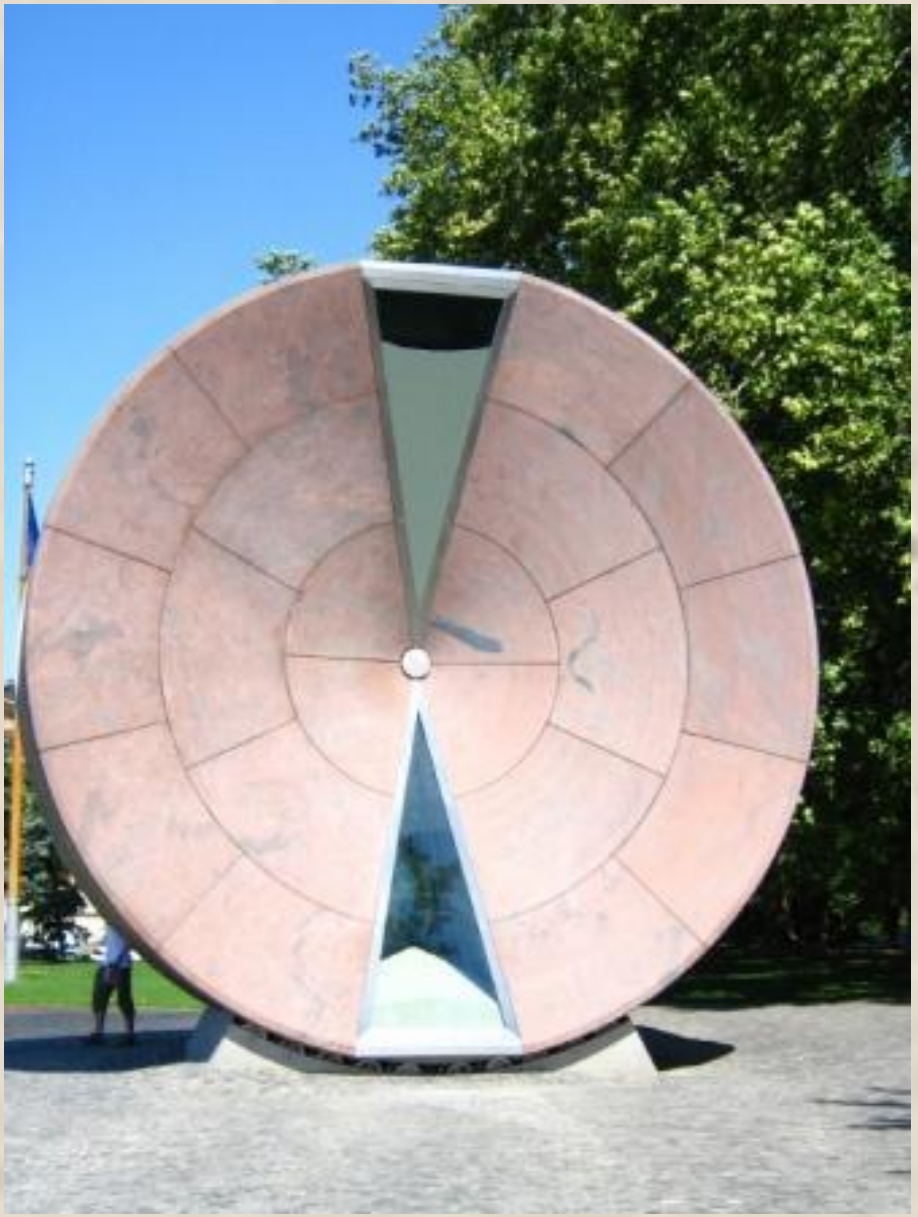

Песочные часы.

Какой угол образует клюв вороны, когда: «Ворона сыр во рту держала?»

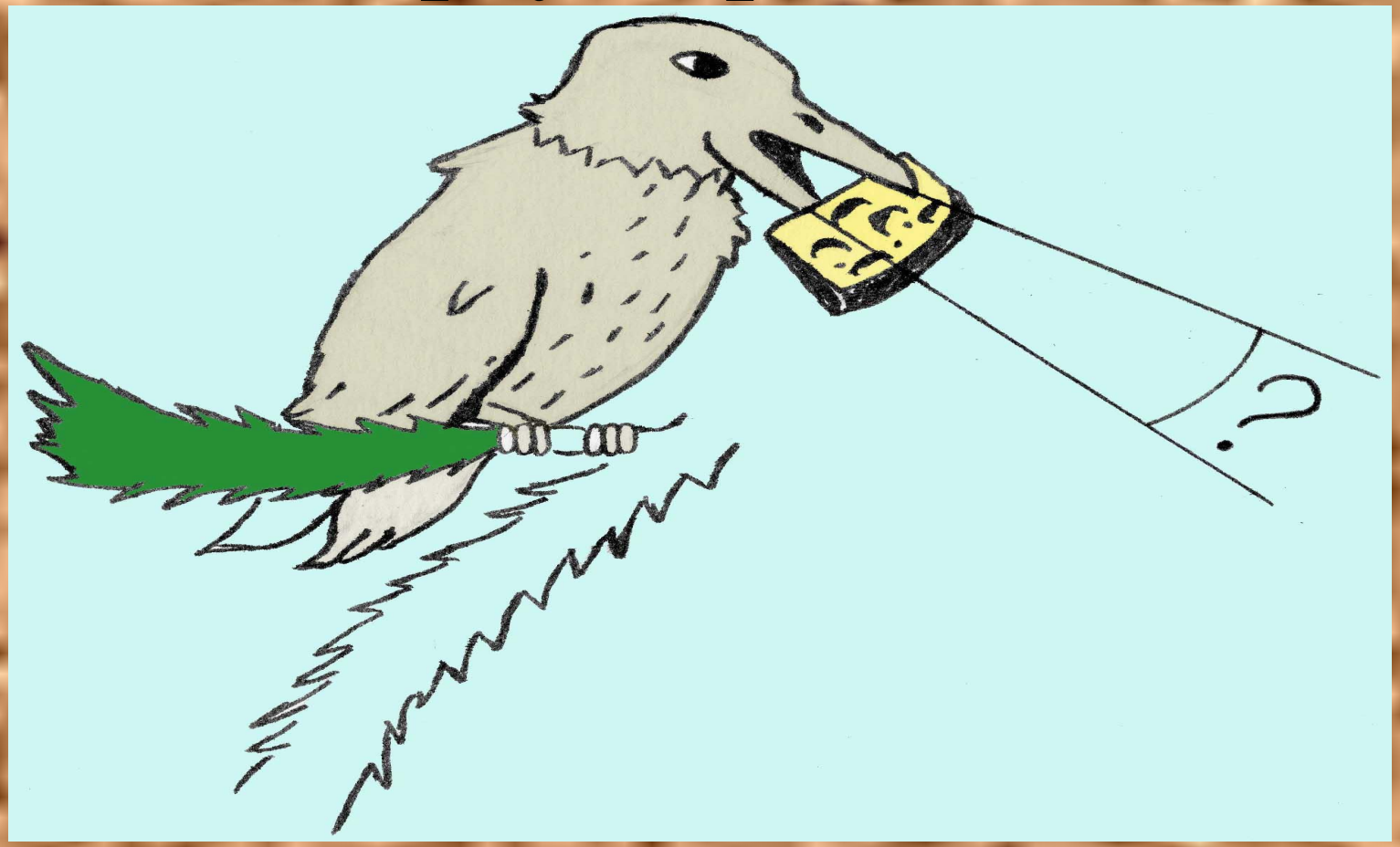

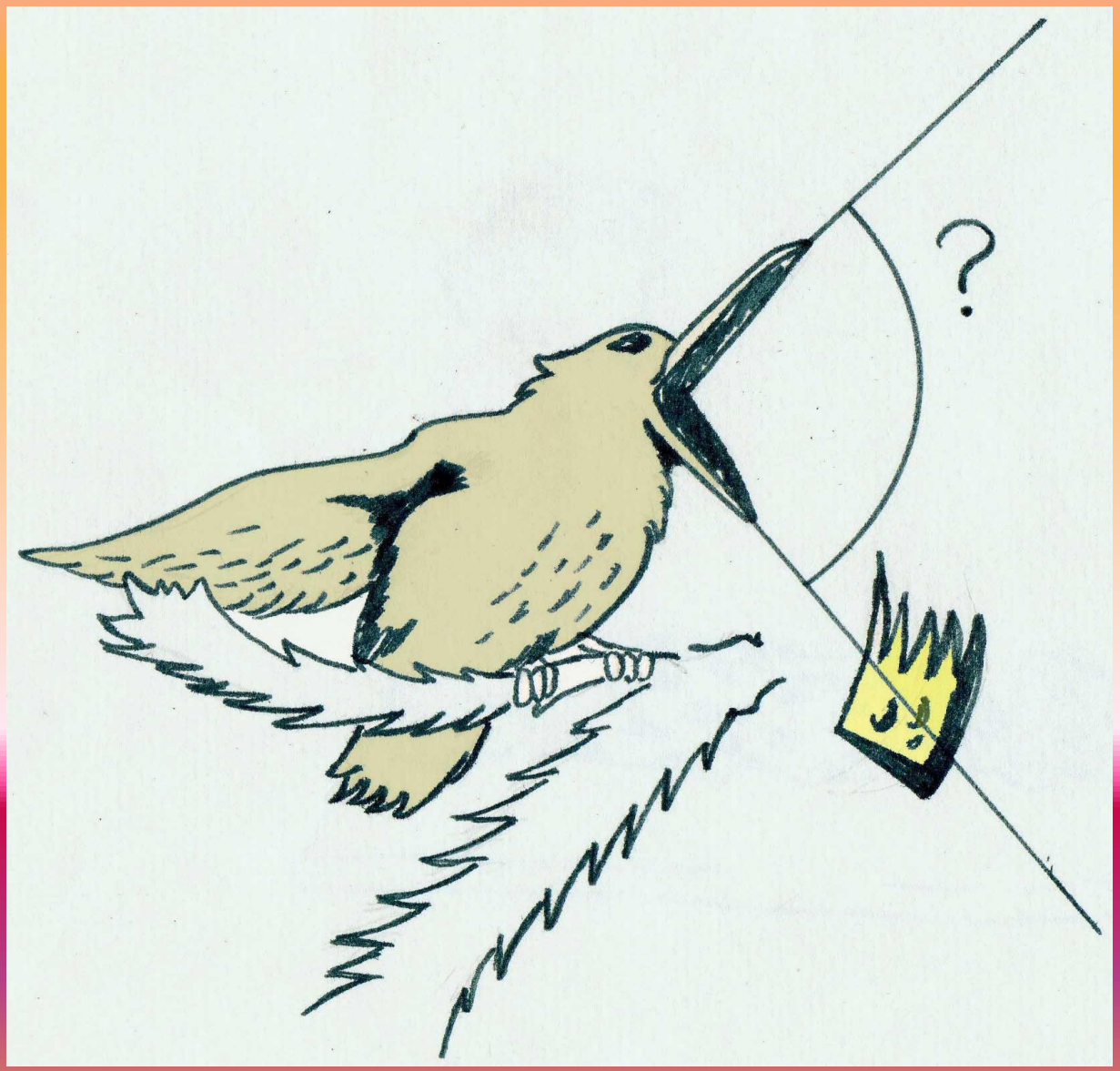

А когда «Ворона каркнула во всё воронье горло?»

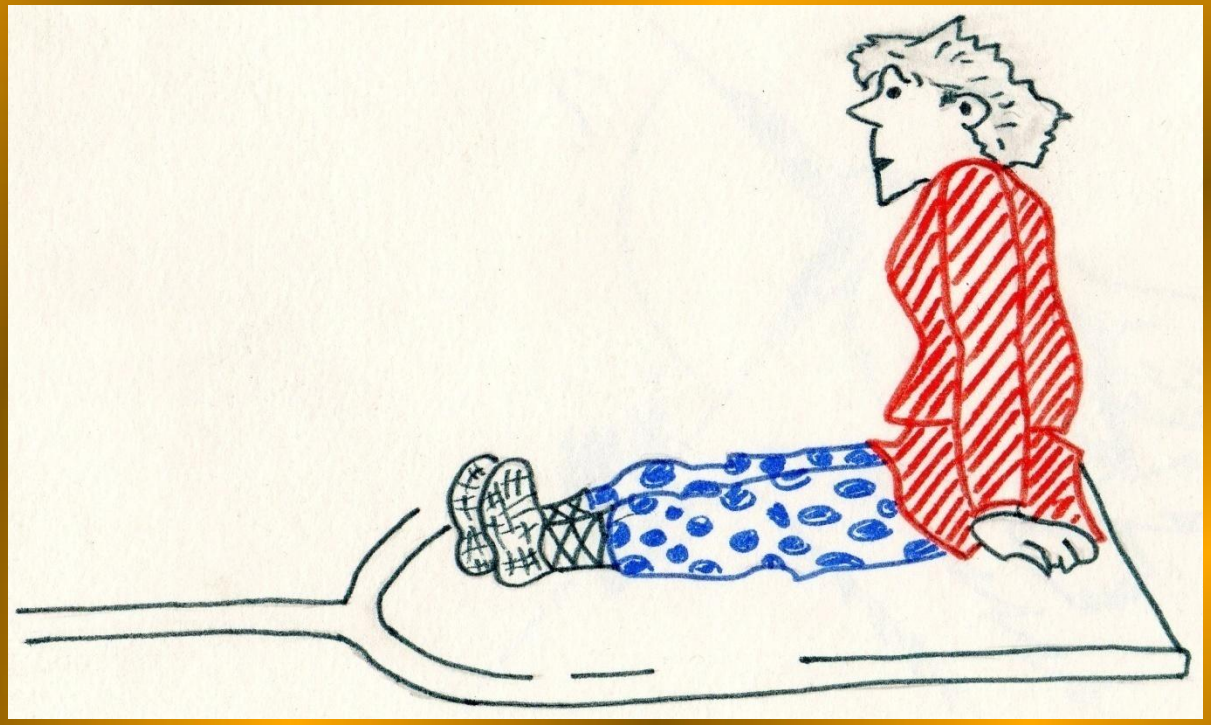

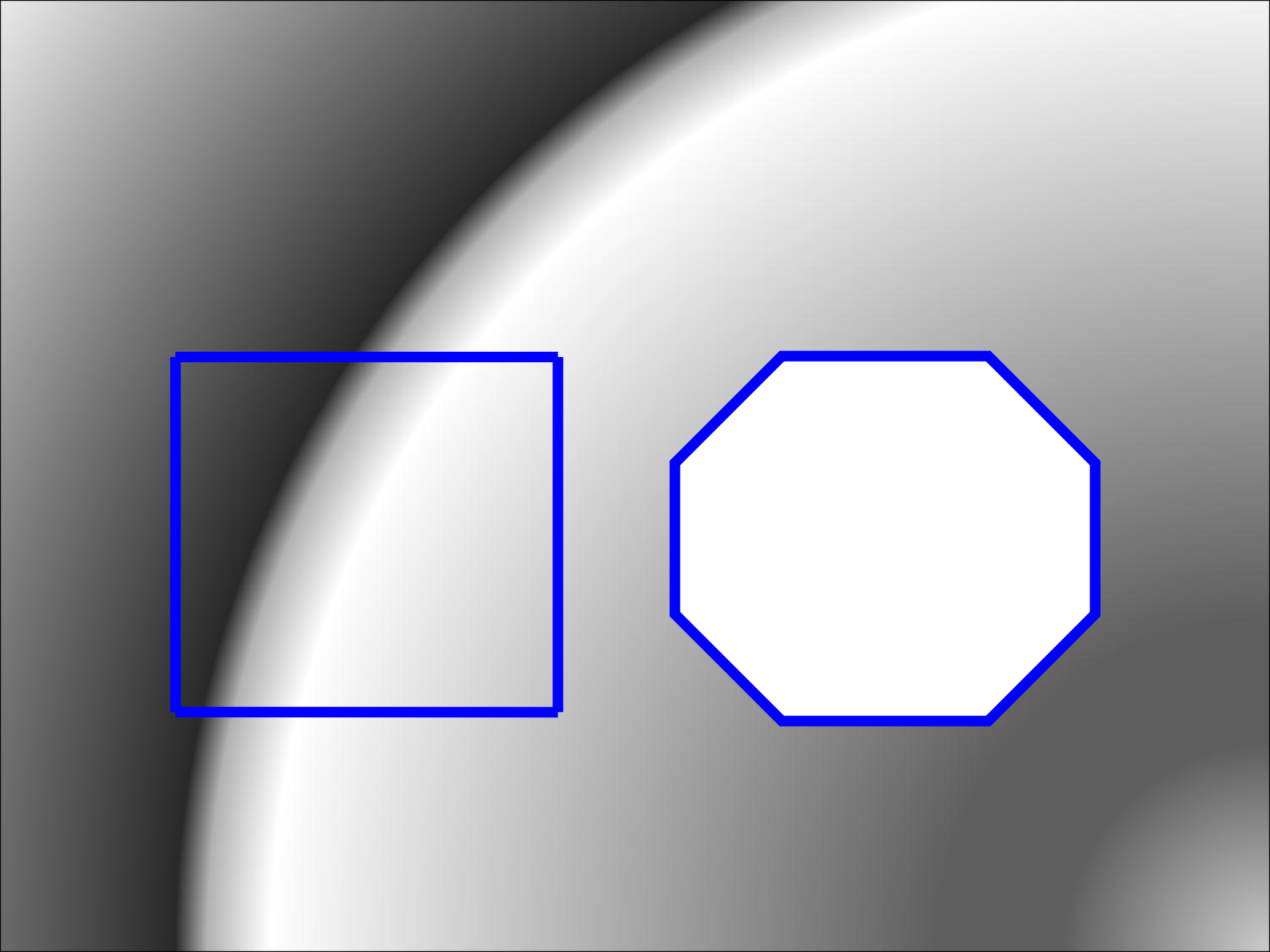

Какой угол образуется между телом Иванушки и лопатой,когда Баба Яга сажает его в печь?

Проверь свои знания!

1. 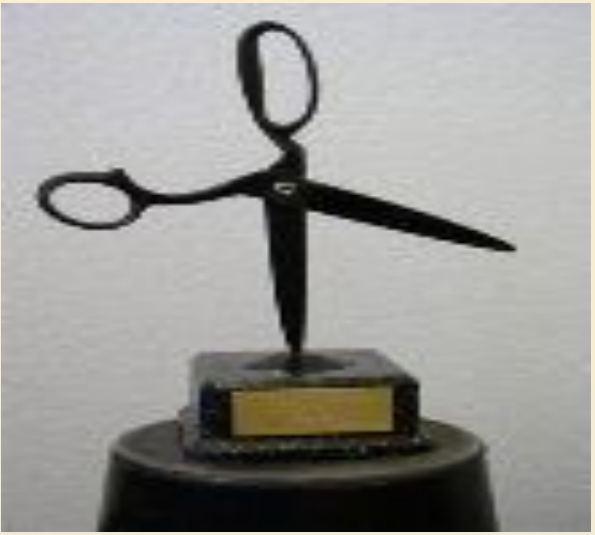

2. 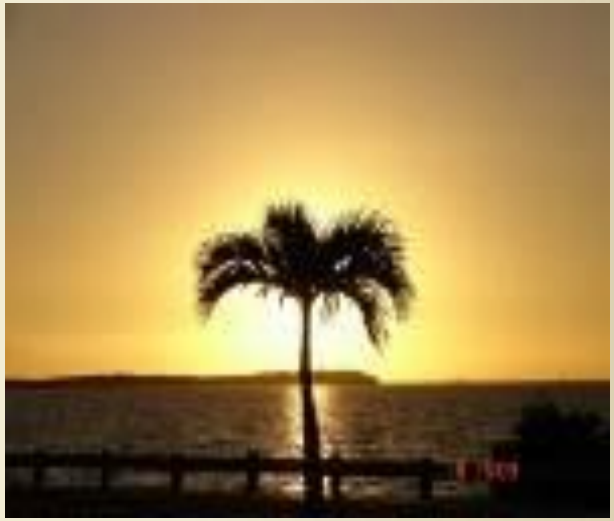

3. 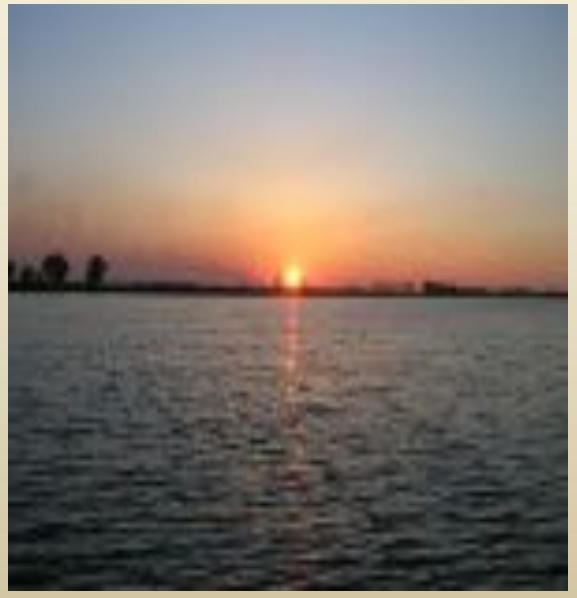

4. 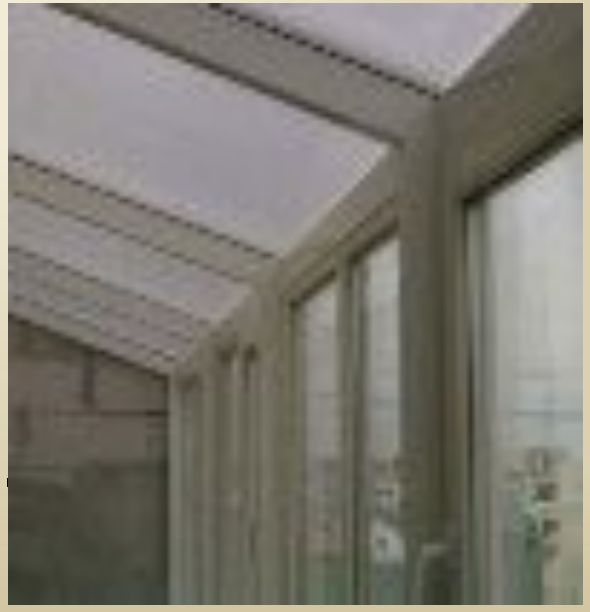

Обозначьте углы различными способами

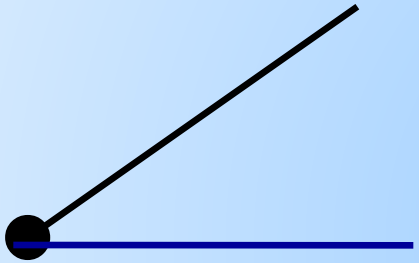

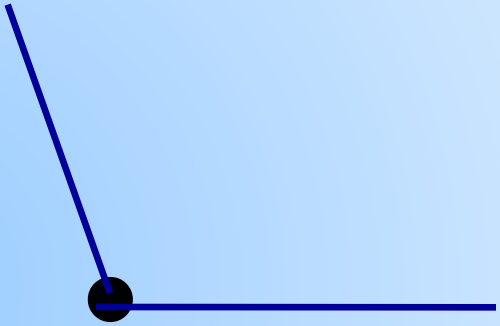

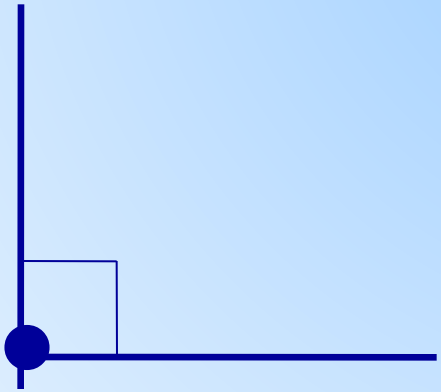

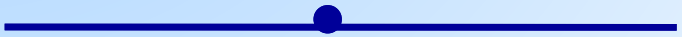

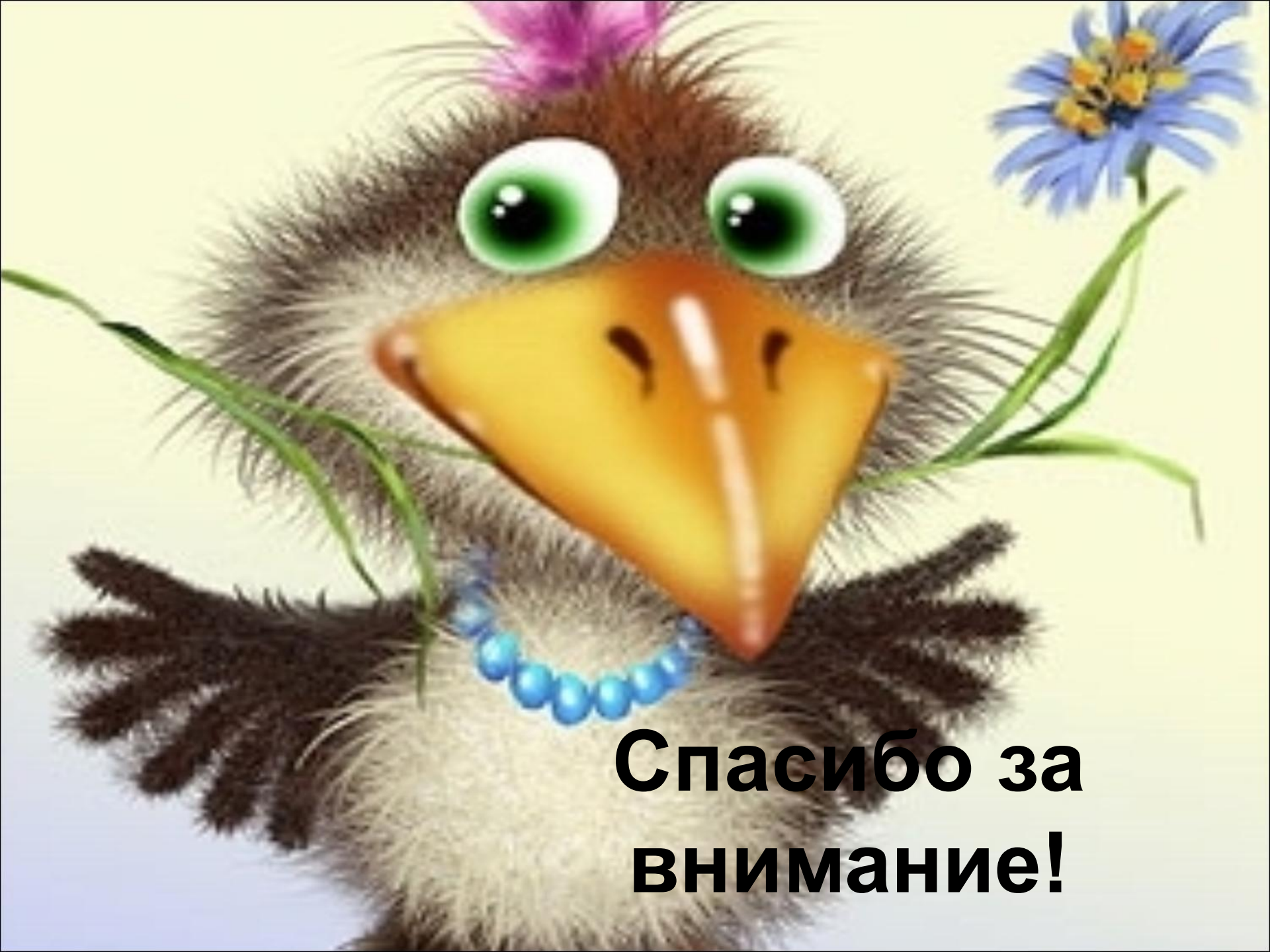
Спасибо за
внимание!