Умножение дробей

Коллекция задач для 6 класса

В первом ящике $12\frac{7}{10}кг$ **гвоздей, а во втором в 2 раза больше. Сколько гвоздей будет во втором ящике, если в него положить еще** $2\frac{2}{5}кг$

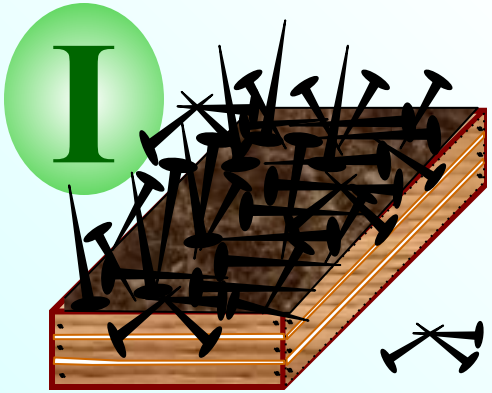

$12\frac{7}{10}кг$

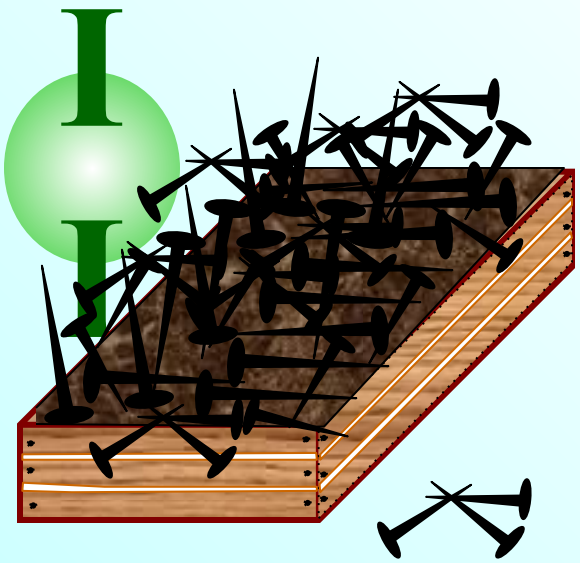

в 2 раза >

$2\frac{2}{5}кг$

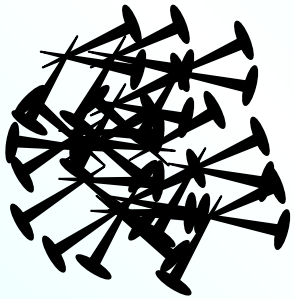

?

I

Площадь 16 га

$37\frac{1}{2}$ ц

Показать

II

Площадь в $1\frac{1}{4}$ раза

>

в $1\frac{2}{15}$ раза

>

I $12\frac{3}{4}$ *га*

II на $\frac{1}{2}$ га <

III в $2\frac{6}{7}$ раза >

?

Показать

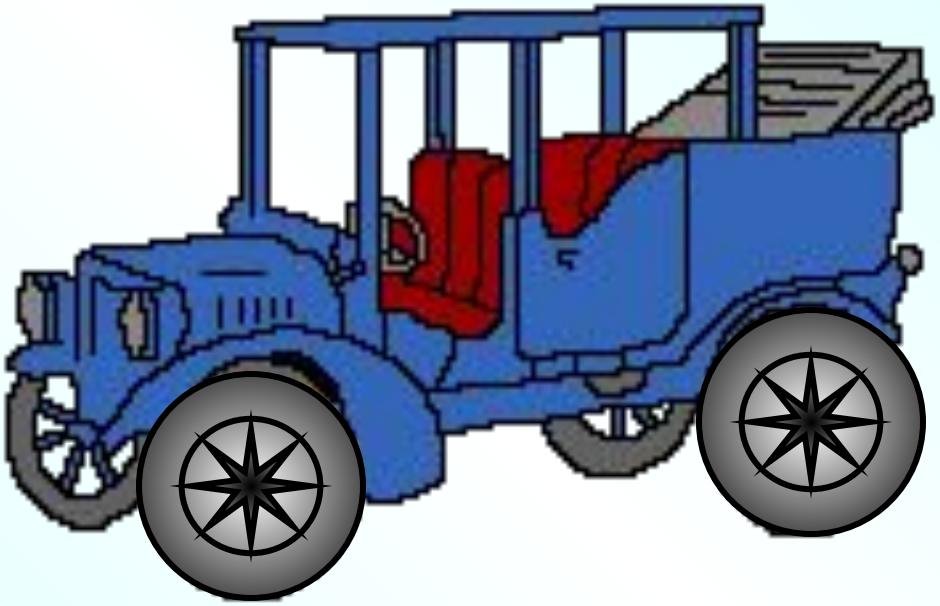

$$27\frac{5}{6}\,об/мин$$

Колесо делает $27\frac{5}{6}\,об/мин$ **.**

Сколько оборотов оно совершит за

$3\ мин$ $\qquad$ $1\frac{1}{4}\,мин$ $\qquad$ $\frac{2}{3}\,мин$

Ширина прямоугольного параллелепипеда $2\frac{2}{5}$ *дм*,

длина – в $1\frac{7}{8}$ **раза больше ширины,**

а высота – на $1\frac{1}{6}$ *дм* **меньше длины.**

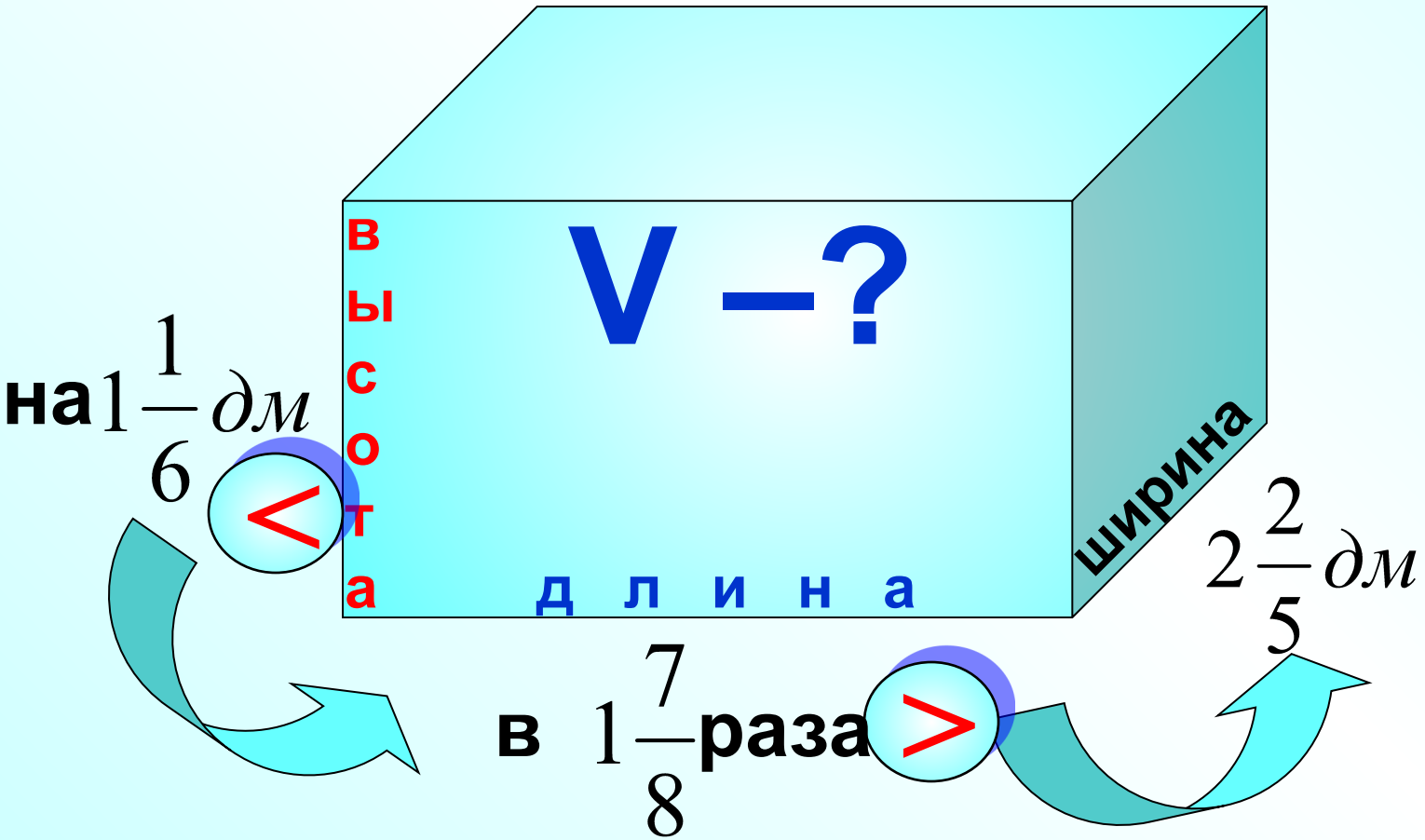

Сколько весит воздух, наполняющий этот класс, если 1 дм^3 весит 1,3 ?

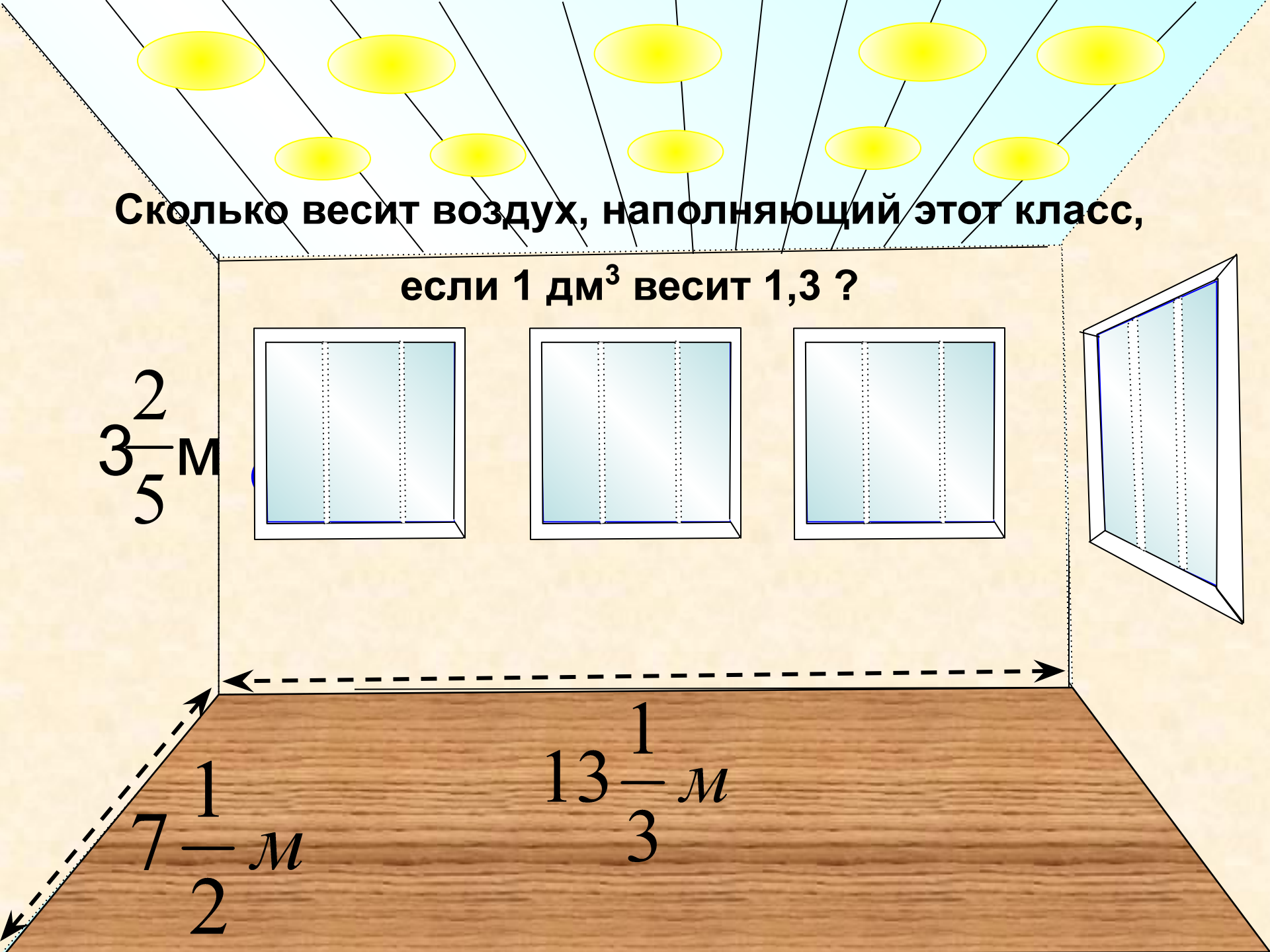

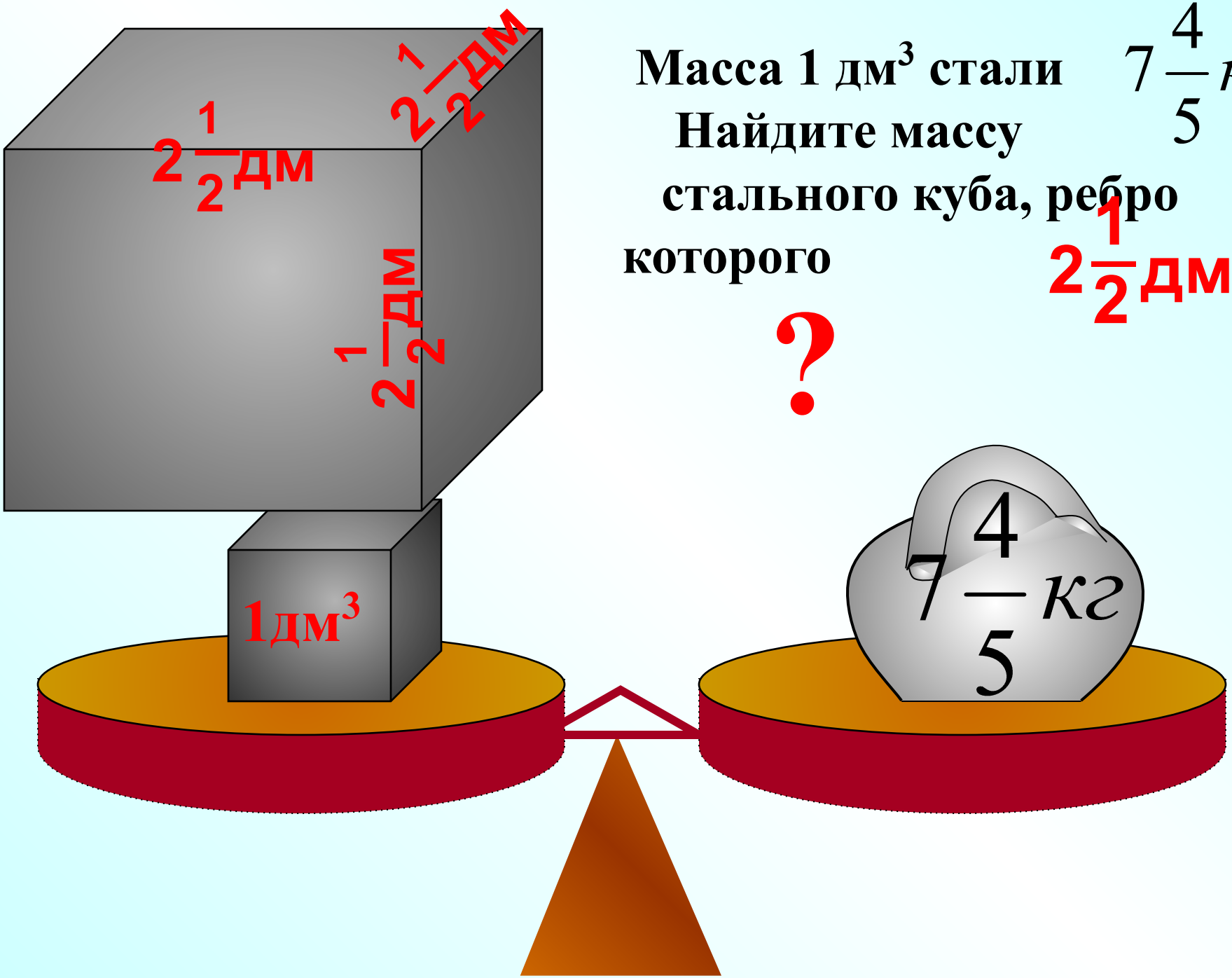

Масса 1 дм³ стали $7\frac{4}{5}$ *кг*

Найдите массу стального куба, ребро которого $2\frac{1}{2}$ **дм**

?

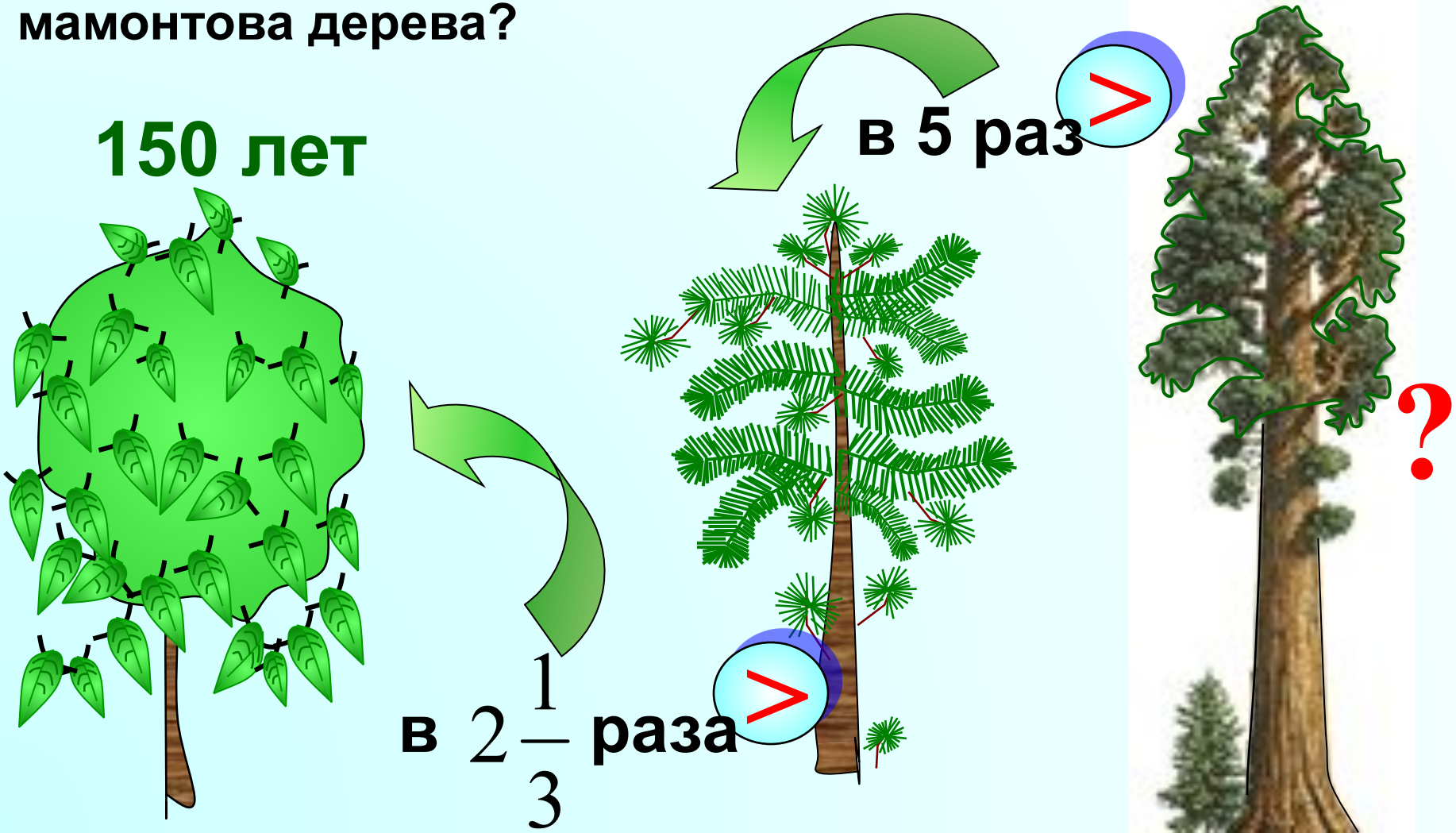

Продолжительность жизни березы 150 лет. Сосна живет в $2\frac{1}{3}$ *раза* больше березы. Мамонтово дерево живет в 5 раз дольше сосны. Какова продолжительность жизни мамонтова дерева?

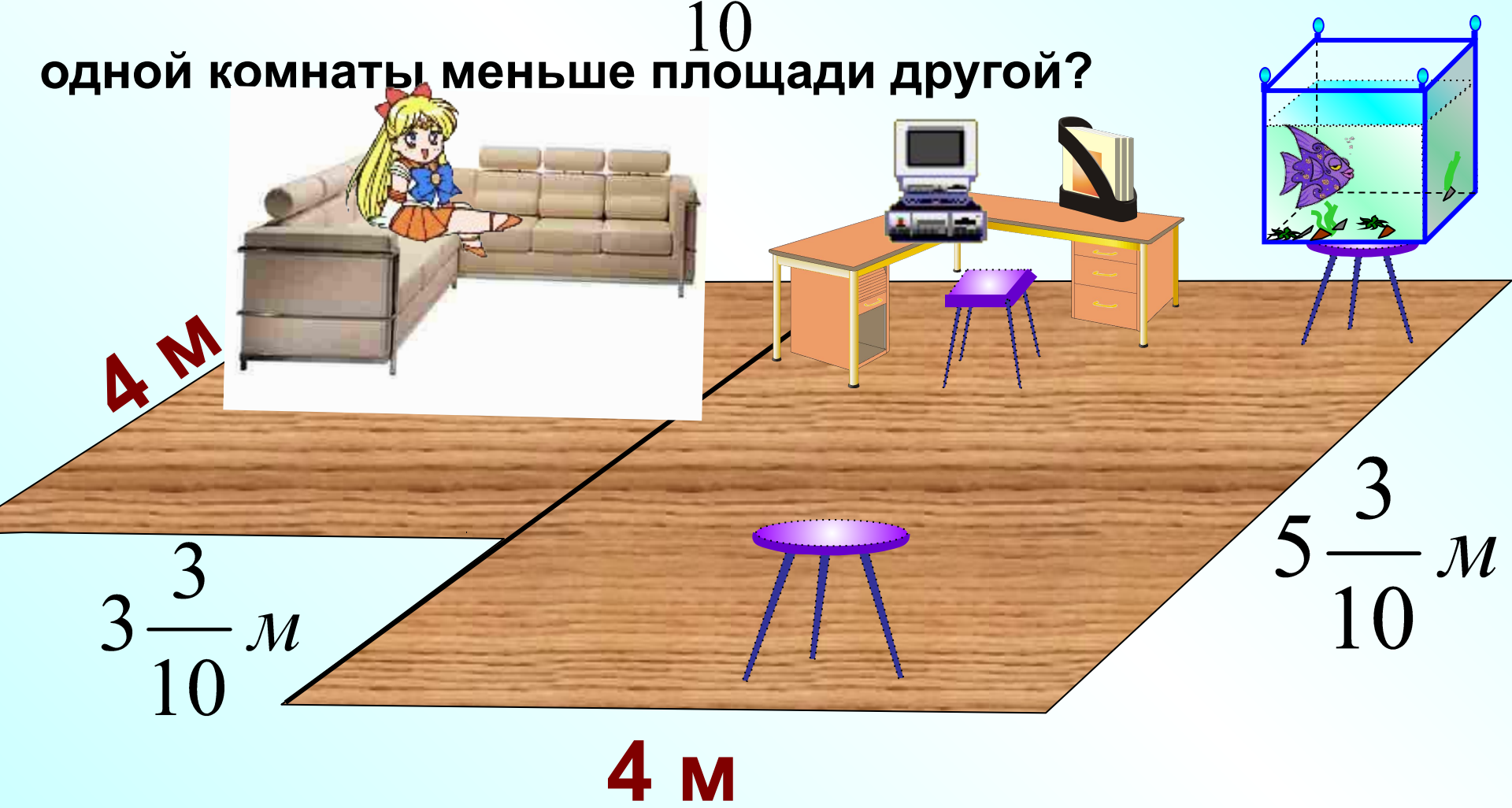

Квартира состоит из двух комнат. Длина большей комнаты $5\frac{3}{10}$ м, а ширина 4 м. Длина меньшей комнаты 4 м, а ширина $3\frac{3}{10}$ м. На сколько площадь одной комнаты меньше площади другой?

Здание Кремлевского Дворца съездов в Москве имеет форму прямоугольного параллелепипеда шириной 70м и общим объемом 369 600 м^2. Найдите высоту здания над землей, если оно заглублено в землю на 15 м и ширина здания меньше его длины в $1\frac{5}{7}$ раза.

V=369 600 м^2

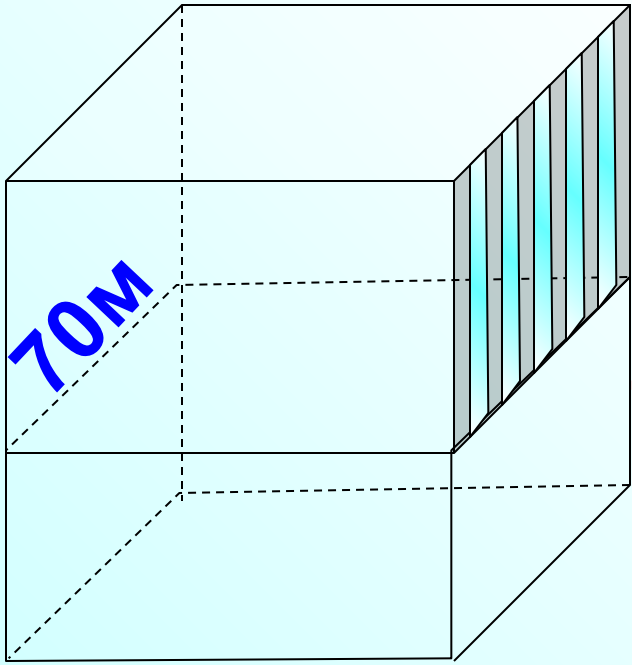

15 м

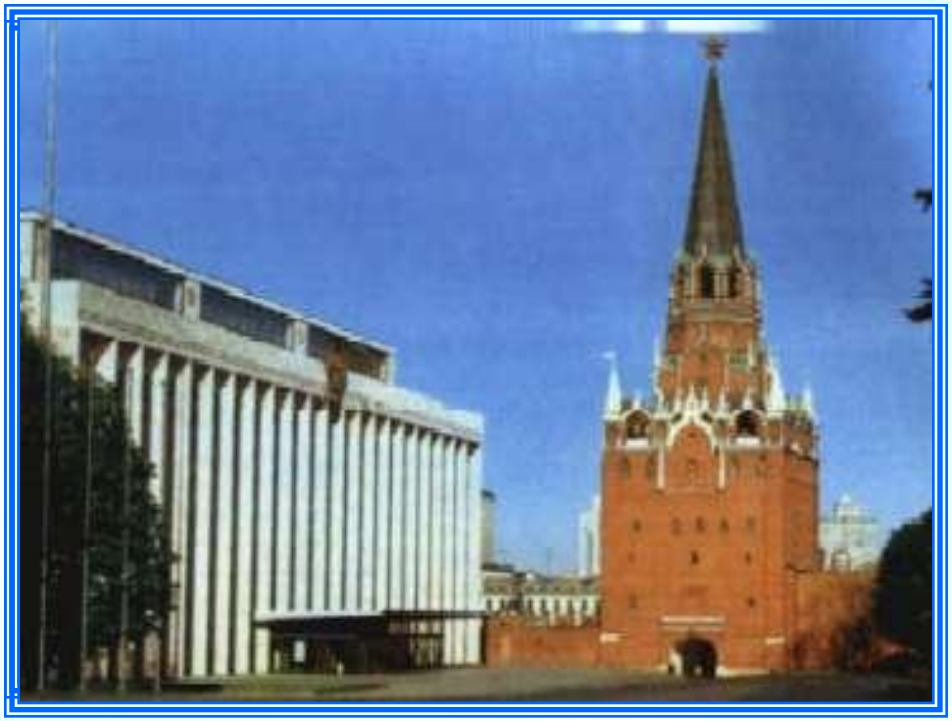

Показать (3)

Длина окружности

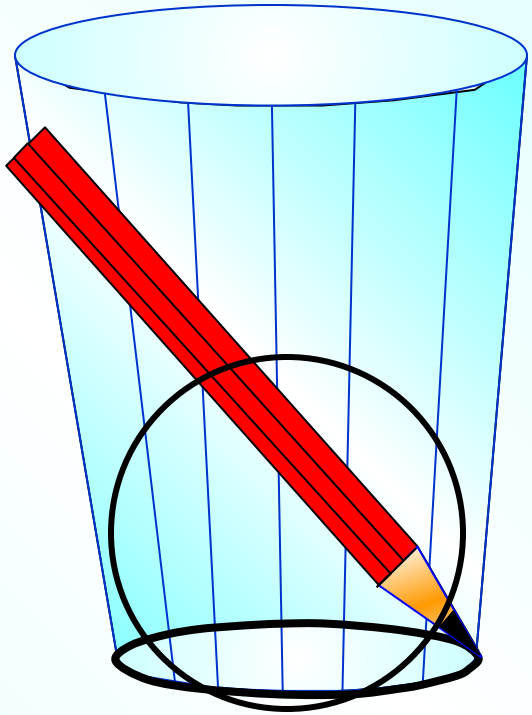

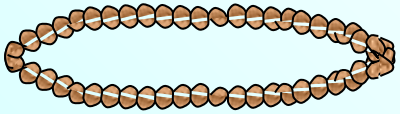

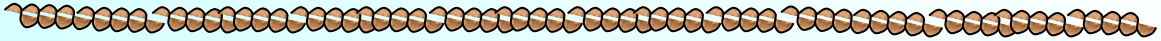

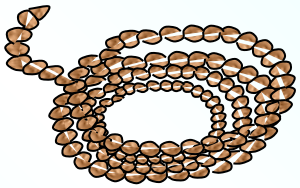

Великий древнегреческий математик Архимед (III в. до н.э.), выполнив множество измерений, установил, что длина окружности примерно в $3\frac{1}{3}$ раза больше её диаметра.

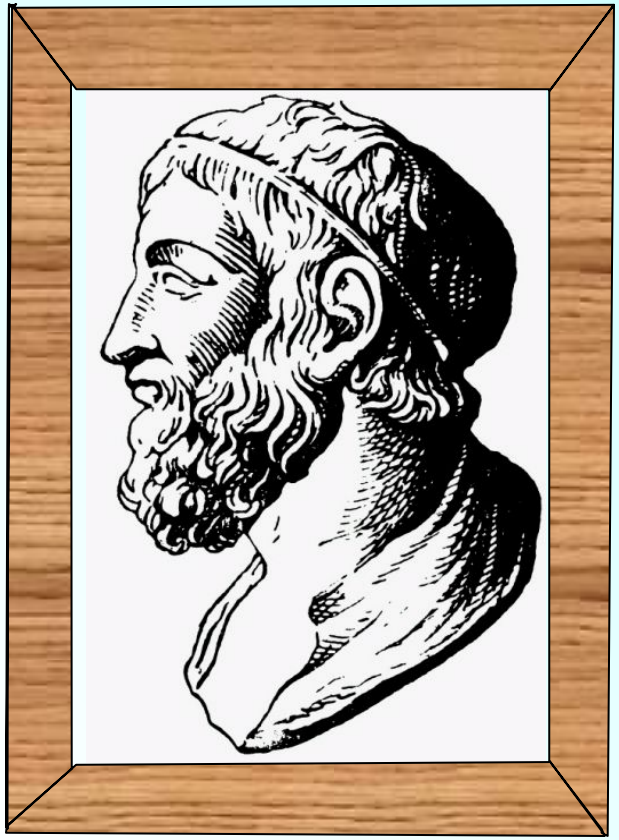

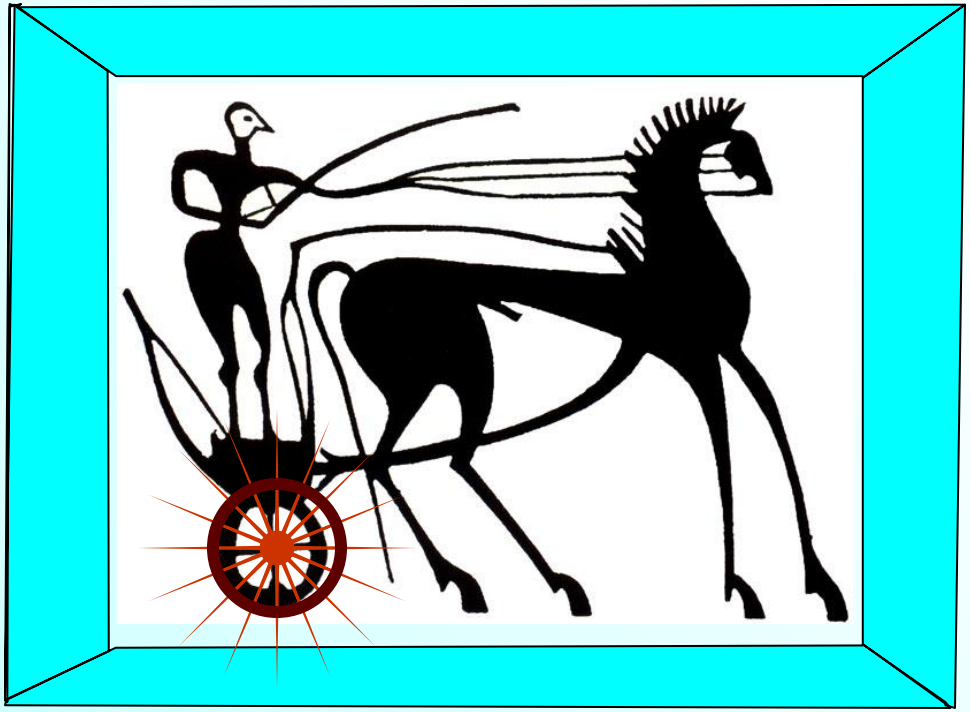

Длина окружности примерно в $3\frac{1}{3}$ раза больше её диаметра.

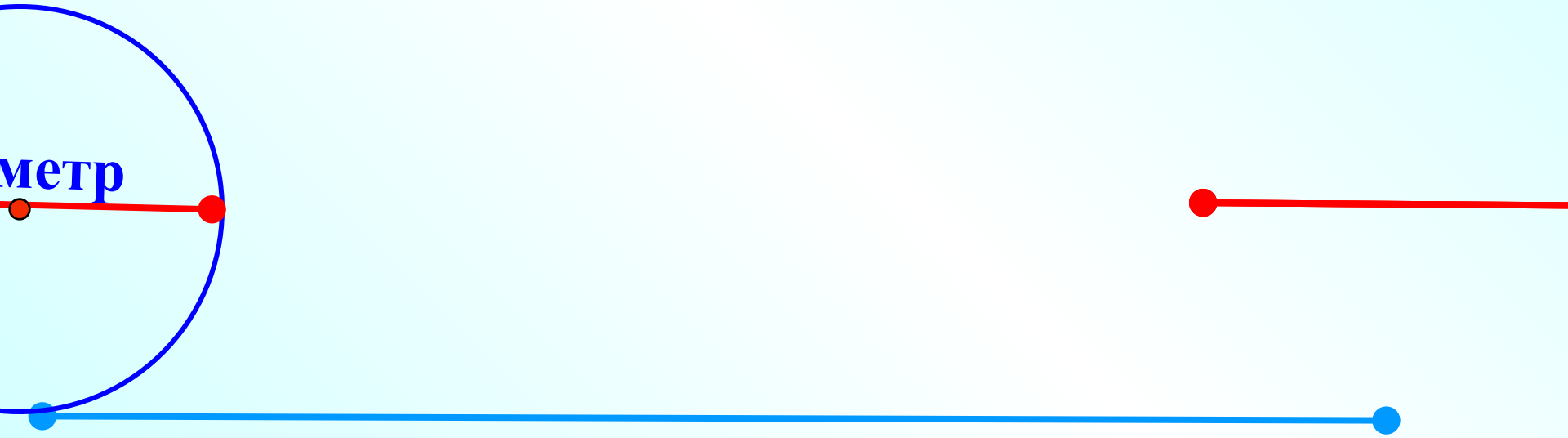

Показать

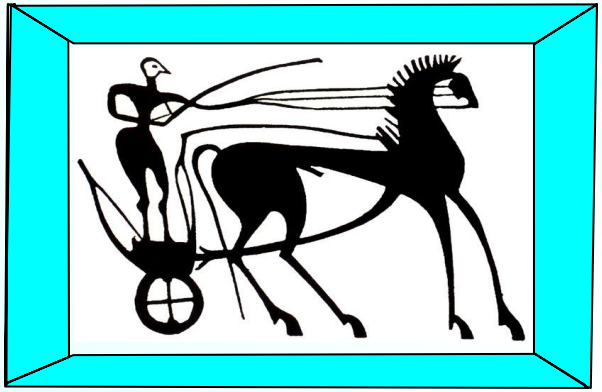

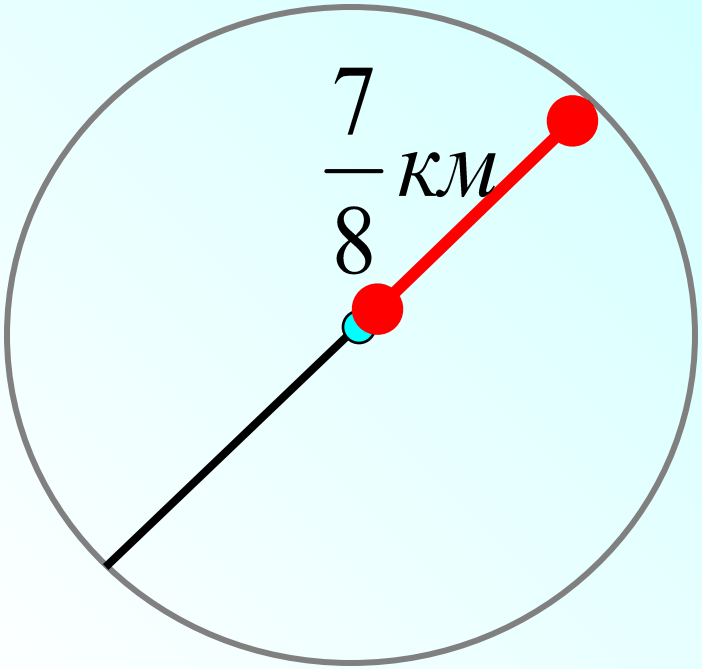

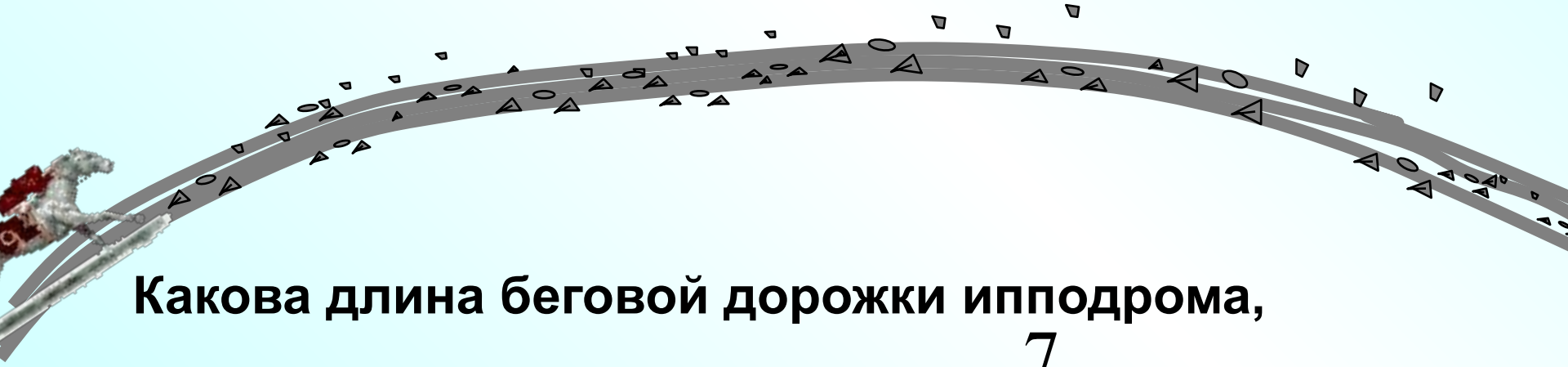

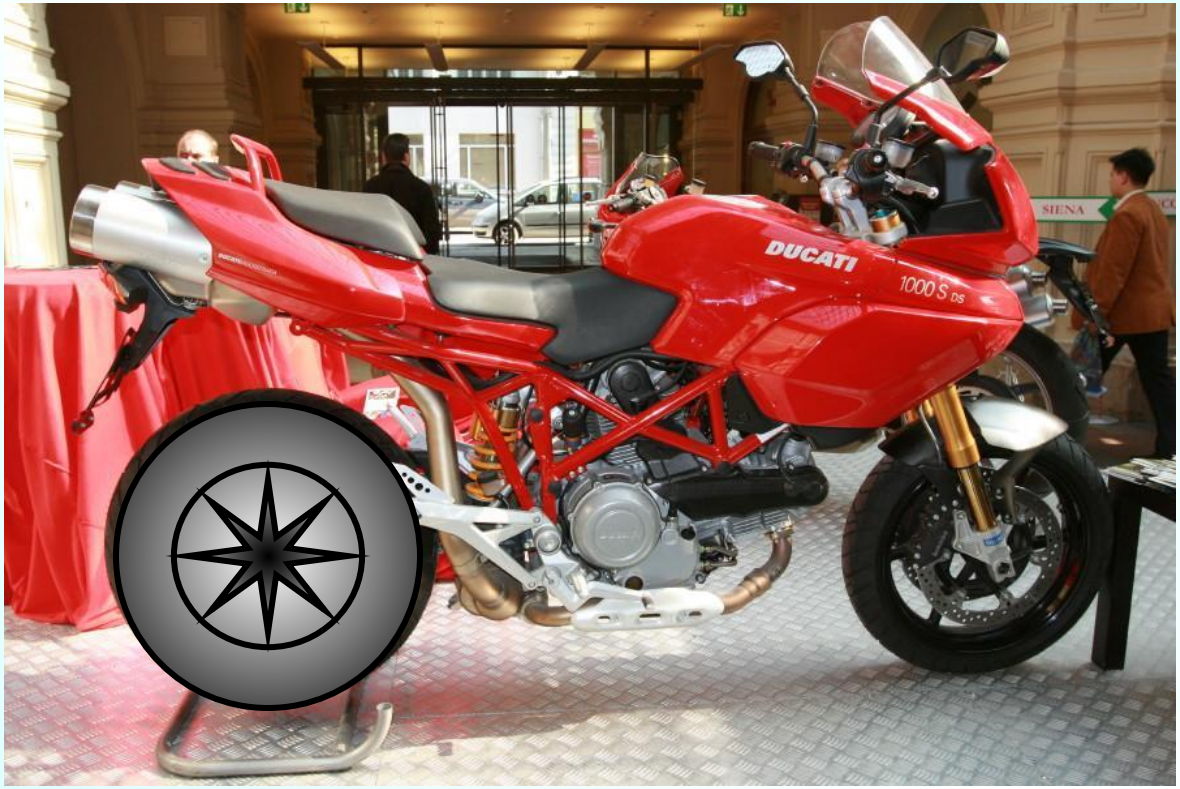

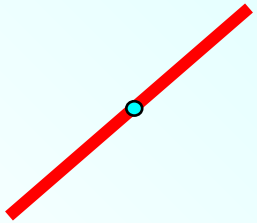

Какова длина беговой дорожки ипподрома,

- **имеющей форму круга радиусом** $\frac{7}{8}$ км

$\frac{3}{4}$ *м*

Диаметр колеса мотоцикла равен $\frac{3}{4}$ *м*.

Колесо делает в минуту $233\frac{1}{3}$ **оборота.**

Какова скорость мотоцикла в час?

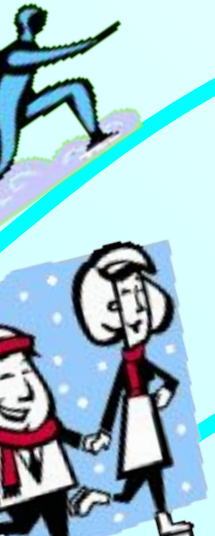

На пруду сделаны для конькобежцев две круговые дорожки. Расстояние между дорожками $10\frac{1}{2}\,м$. Диаметр круга, образуемого внешней дорожкой, равен $94\frac{1}{2}\,м$.

Отец ехал по внешней дорожке, а мама с сыном – по внутренней. Вся семья проехала по 5 кругов. На сколько метров больше проехал отец?

$$10\frac{1}{2}\,м$$

Показать

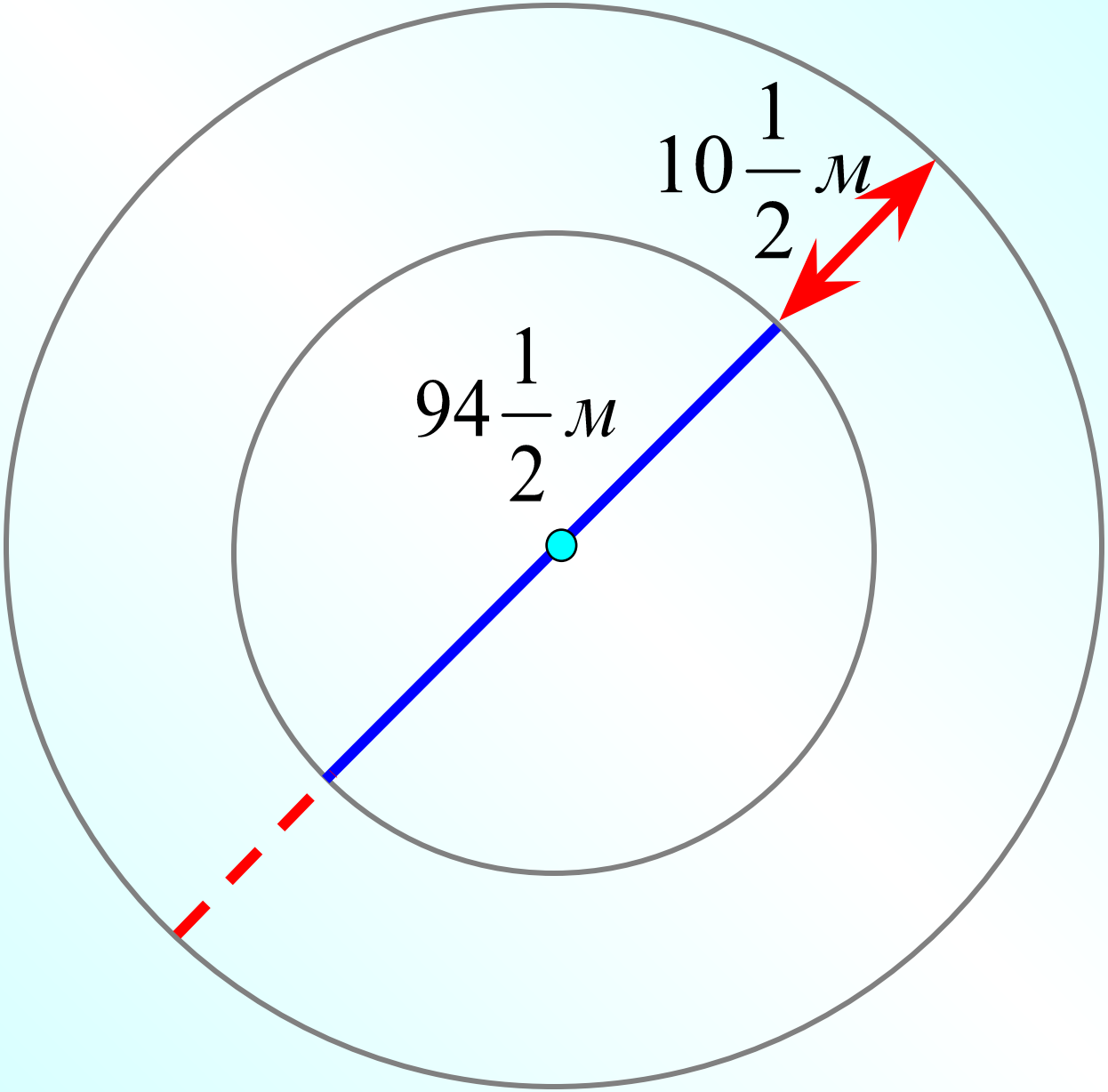
$10\frac{1}{2}$ м
$94\frac{1}{2}$ м

Шар

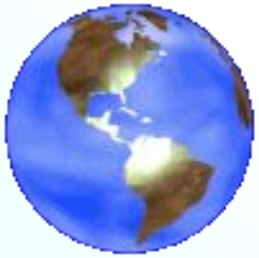

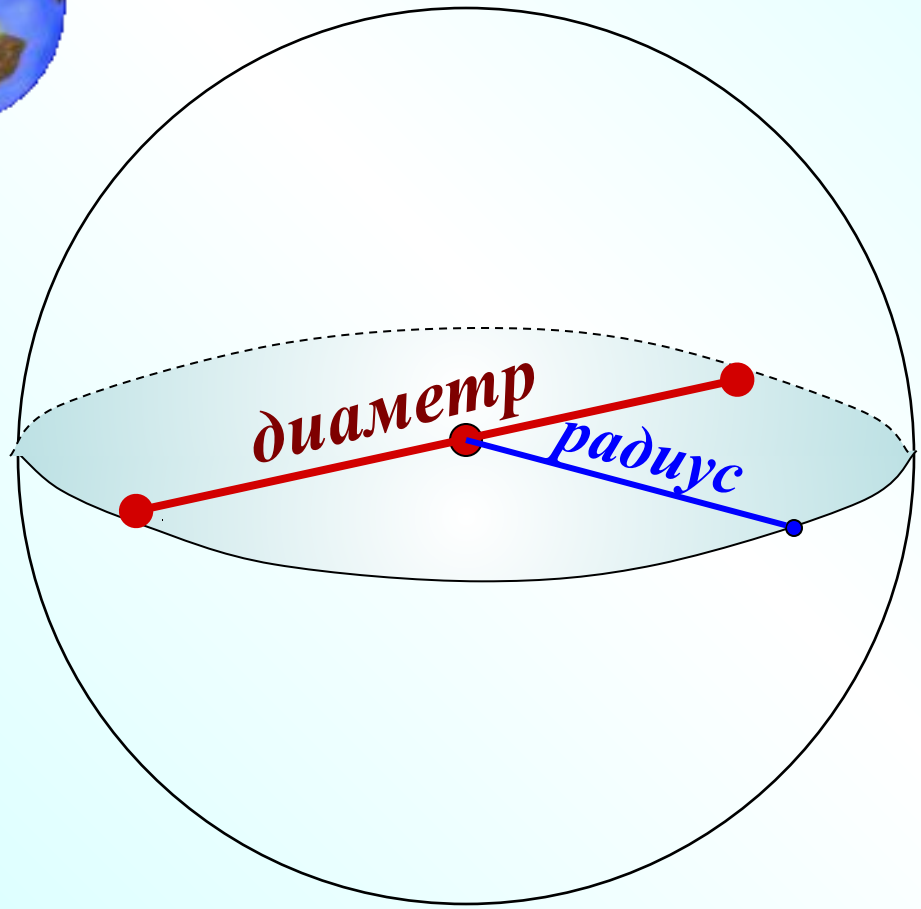

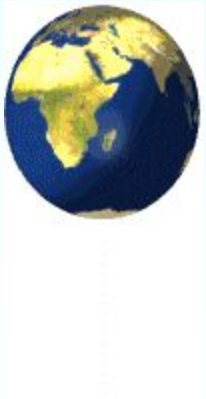

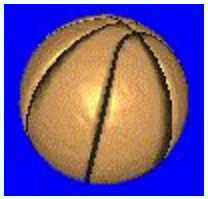

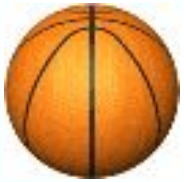

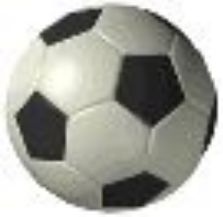

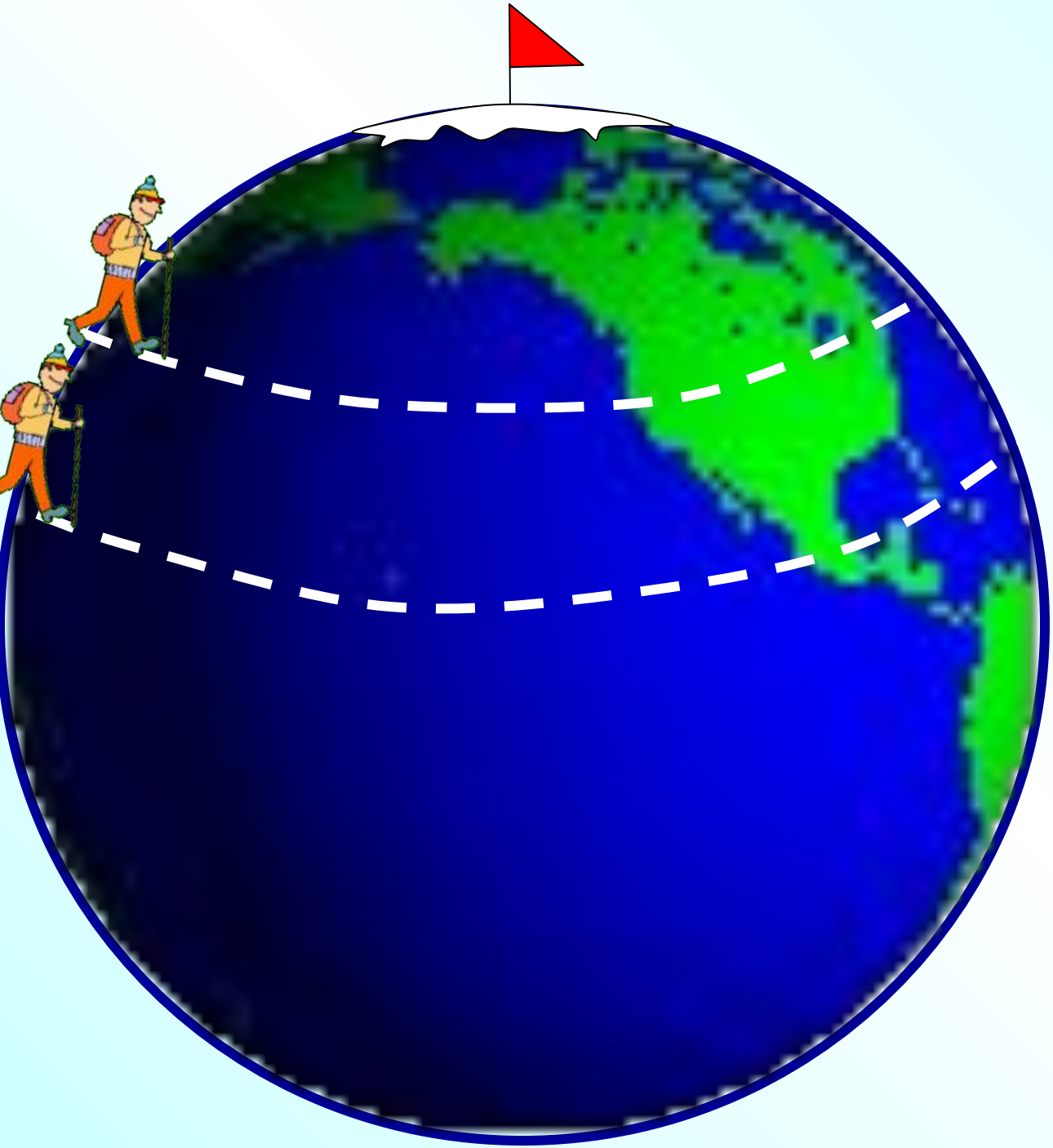

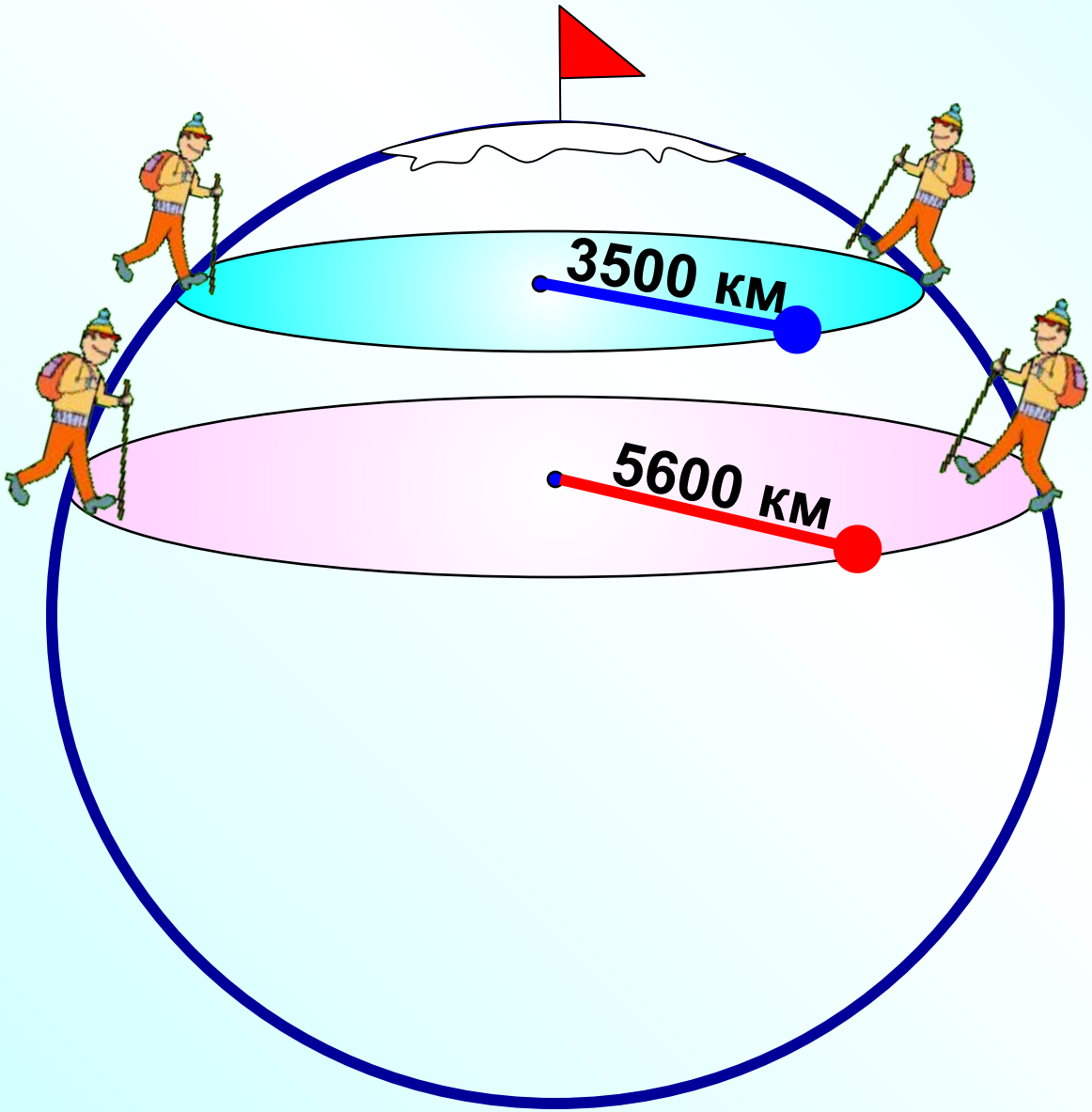

Радиусы кругов на двух различных параллелях земного шара составляют соответственно 5600 км и 3500 км.

По какой параллели короче «кругосветное» путешествие и на сколько?

Показать

Радиусы кругов на двух различных параллелях земного шара составляют соответственно 5600 км и 3500 км. По какой параллели короче «кругосветное» путешествие и на сколько?

Показать