«Нескучная математика»

Ковалева Альфия Фагильевна

Учитель математики

ГОУ Школа №429 им. М.Ю. Малофеева

Правила:

1. Разбиться на 3 команды
2. В каждой команде выбрать ведущего, «счетчик» и «наблюдателя»

   Функции:

- Ведущего - прочитать условие задачи; по истечении указанного времени оценить правильность предложенных ответов; если никто не дал правильного ответа, то самому объяснить решение задачи.
- «Счетчика» - проставлять количество ранее оговоренных баллов за каждую задачу командам и по секундомеру следить за временем, отведенным на решение задачи (30-60 секунд)
- «Наблюдателя» - следить, какая из команд первой даст сигнал о готовности решения, в какой команде больше человек приняло участие, сколько человек дали правильные решения предложенных задач.

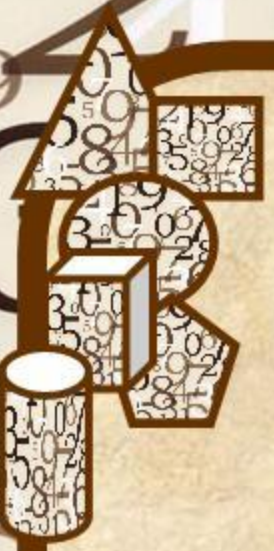

К однозначному числу приписали такую же цифру. Во сколько раз увеличилось число?

60 листов книги имеет толщину 1 см. Какова толщина всех листов книги, если в ней 240 страниц?

Имеются песочные часы на 3 мин и 7 мин. Надо опустить яйцо в кипящую воду ровно на 4 минуты. Как это сделать?

Отца одного гражданина зовут Николай Петрович, а сына этого гражданина зовут Алексей Владимирович. как зовут гражданина?

Деревянный окрашенный куб с ребром 3 см распилили на кубические сантиметры. Сколько среди них кубиков, которые окрашены с трех сторон?

Сверху на кромке круглого торта поставили пять точек из крема на одинаковом расстоянии друг от друга. Через все пары точек сделали разрезы. Сколько всего получилось кусочков торта?

Написаны 99 чисел:
1,2,3,…,98,99.
Сколько раз в записи встречается цифра 5?

Три курицы за три дня снесли три яйца. Сколько яиц снесут 12 кур за 12 дней, если они будут нести такое же количество яиц за один и тот же промежуток времени?

Сколько надо всего цифровых знаков, чтобы пронумеровать тетрадь, в которой 100 страниц?

Петя сказал однажды друзьям: «Позавчера мне было 9 лет, а в будущем году мне исполнится 12 лет». Какого числа родился Петя?

Стоимость книги 25 рублей и еще половина стоимости. Сколько стоит книга?

У мальчика столько же сестер, сколько и братьев, а у его сестры вдвое меньше сестер, чем братьев. Сколько в этой семье мальчиков и девочек?

Когда отцу мальчика был 31 год, мальчику было 8 лет, а теперь отец вдвое старше сына. Сколько лет мальчику теперь?

Пользуясь только сложением, запишите число 28 при помощи пяти двоек, а число 1000 при помощи восьми восьмерок.

В доме шесть этажей одинаковой высоты. Во сколько раз лестница на шестой этаж длиннее, чем лестница на третий этаж?

- Половина – треть его. Какое это число?

- Двумя цифрами напишите наименьшее целое положительное число.

- Напишите 100 одинаковыми цифрами.

- Напишите 110 при помощи четырех девяток.

Напишите 20, употребляя только цифры1,3,5 и 7, причем каждую из них ровно по три раза.

Из всех цифр составить две равные дроби, сумма которых равна 1. Каждую цифру можно употреблять один раз.

Когда велосипедист проехал пути, лопнула шина. На остальной путь пешком он затратил вдвое больше времени, чем на велосипедную езду. Во сколько раз велосипедист ехал быстрее, чем шел?

Если от каждого из двух чисел отнять половину меньшего из них, то остаток от большего будет втрое больше остатка от меньшего. Во сколько раз большее число больше меньшего?

Три брата накопили вместе 9 рублей. Младший накопил на 1 рубль меньше старшего, а старший на один рубль больше среднего. Сколько накопил каждый?

В школе 370 учащихся. Доказать, что среди учащихся школы обязательно найдутся хотя бы два учащихся, отмечающие свой день рождения в один и тот же день.

Поздравляем победителей! Молодцы!