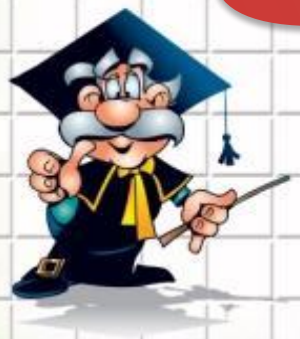

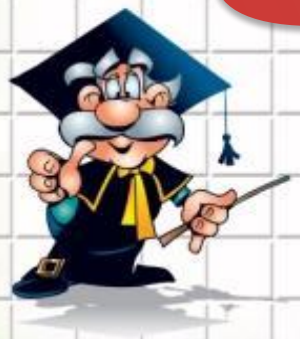

№

1

Какие числа называют взаимно обратными?

№ 2

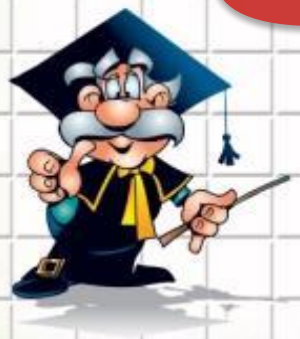

Назови число обратное

$$\frac{7}{8}$$

Как записать число обратное $\frac{a}{b}$?

№ 3

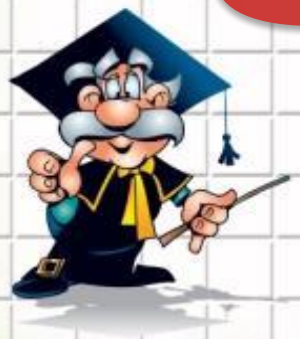

Найди произведение

$$\frac{1}{4} \text{ и } 4$$

Что можно сказать про эти числа?

№ 1

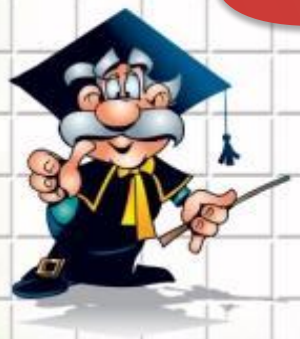

- Найди число обратное

$$4\frac{2}{5}$$

- Как записать число обратное смешанному числу?

№ 2

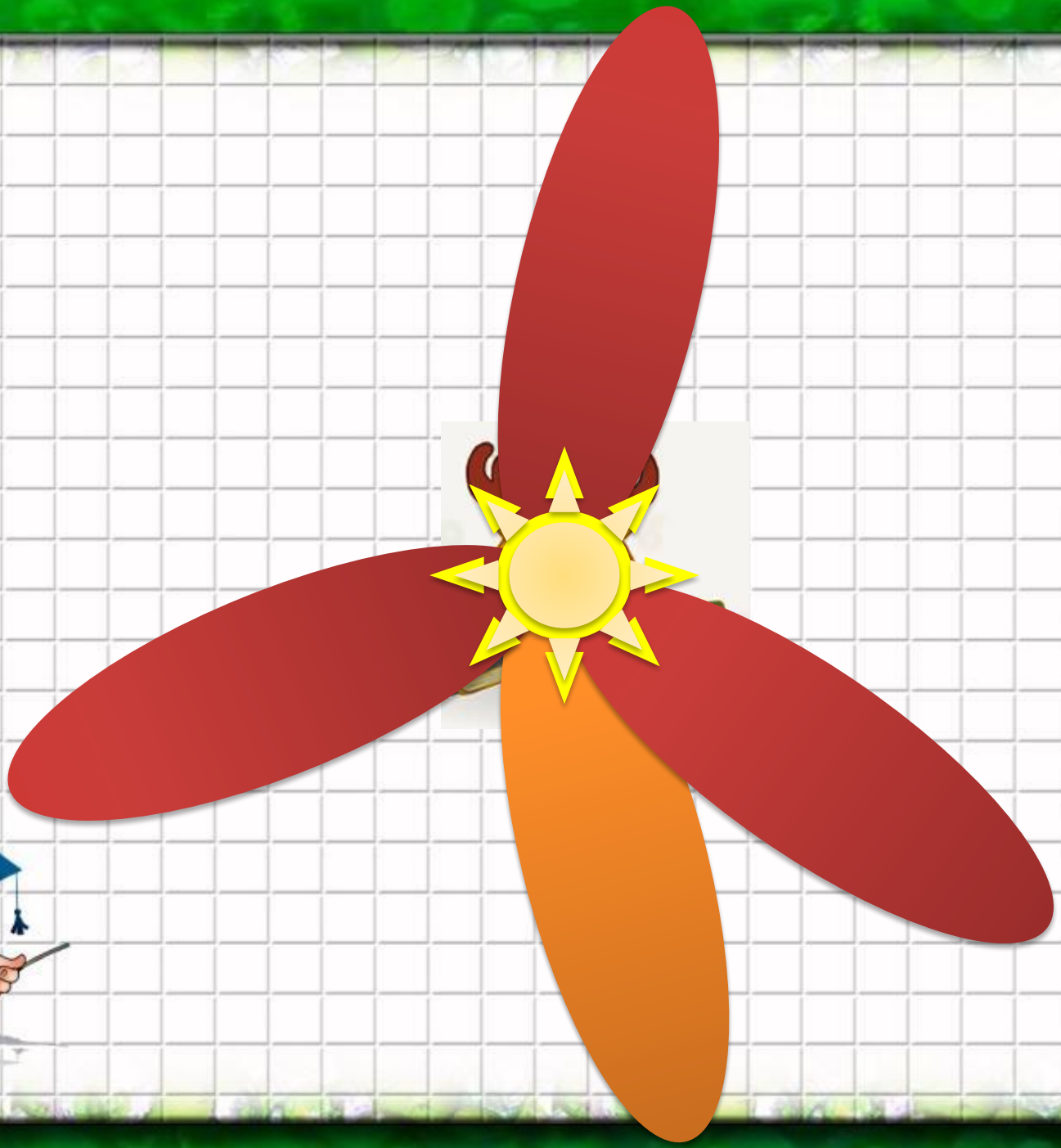

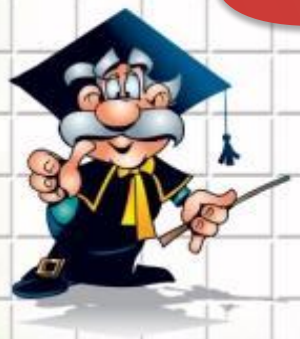

Будут ли числа

1,25 и 0,8

взаимно обратными?

№ 3

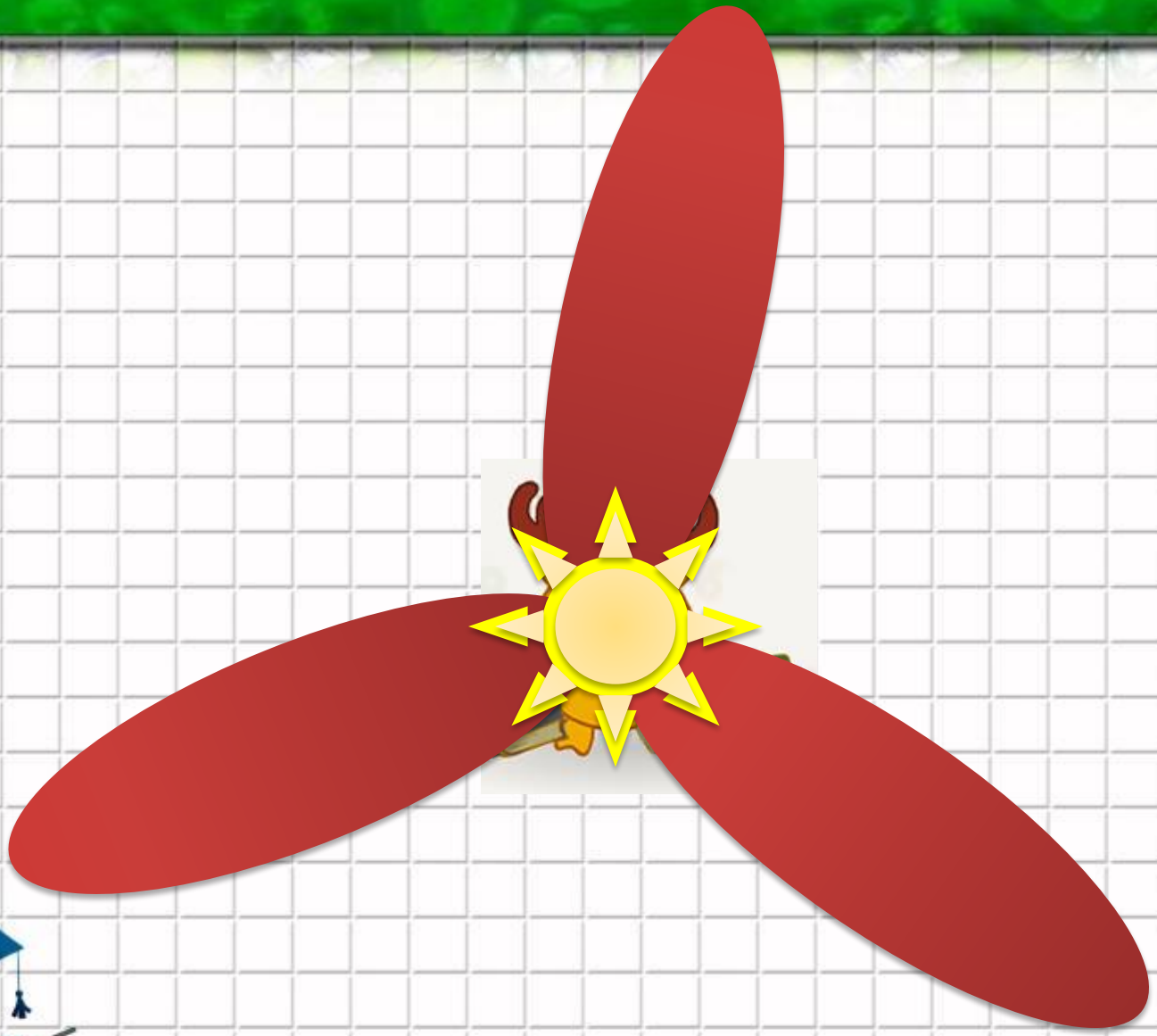

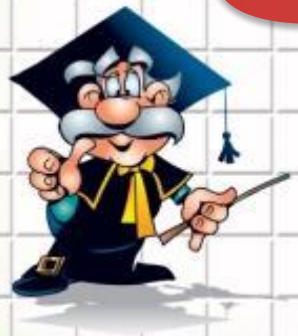

Решите уравнение

$$3\frac{2}{11}x = 1$$

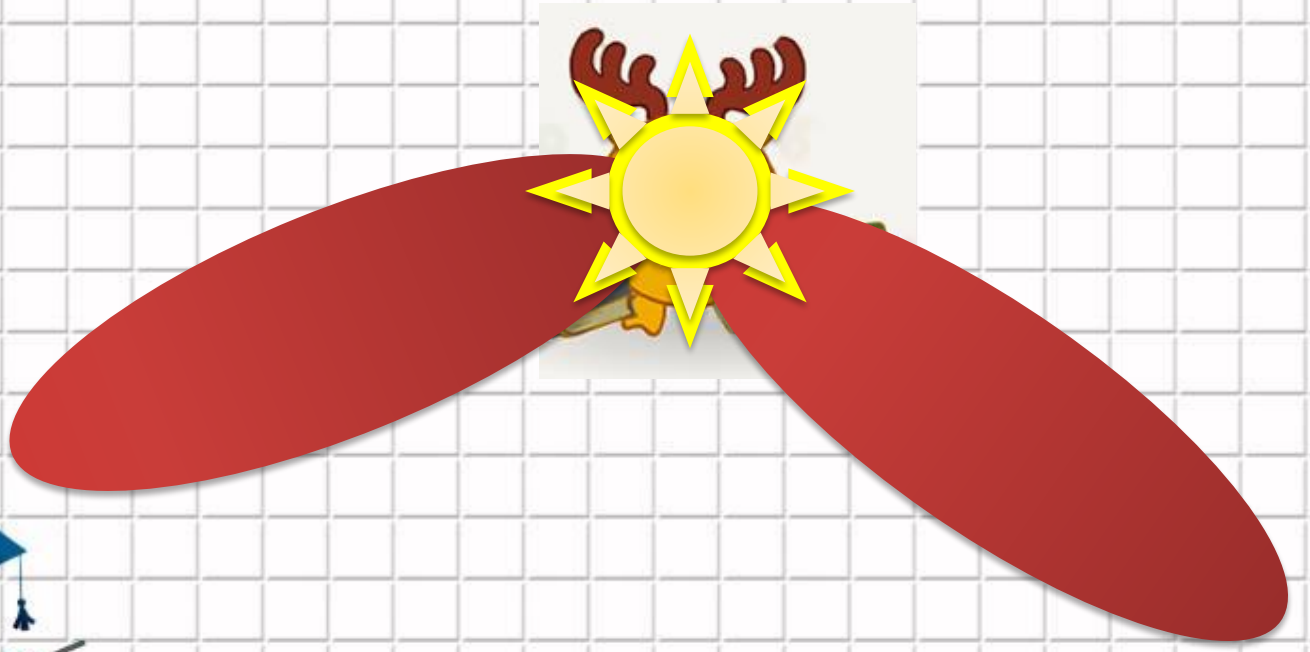

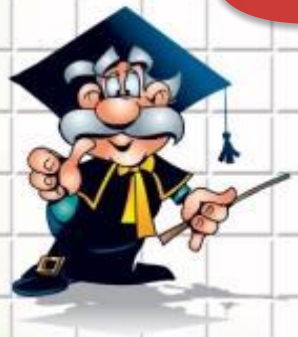

№

1

- ✔Какое число не имеет обратного числа?
- ✔Какое число обратно самому себе?
- ✔Найди число обратное

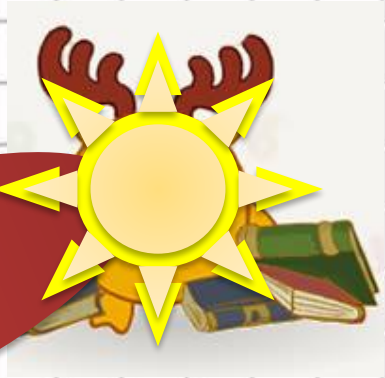

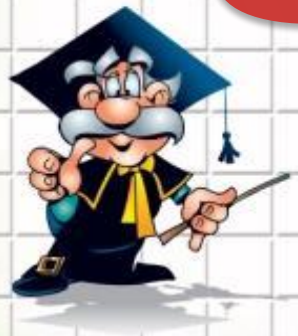

№

2 Какое выражение является обратным дроби

$$\frac{4a}{15n}$$

При всех ли значениях *a* и *n* имеют смысл эти

№ 3

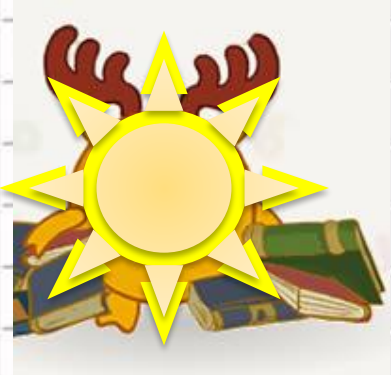

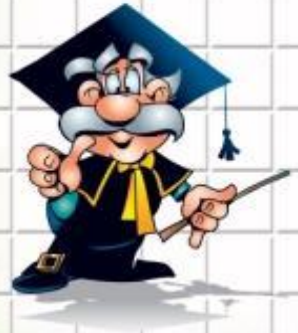

Являются ли взаимно обратными числа

$$\frac{12}{15} \text{ и } \frac{5}{4}$$?

Упростите выражение

$$y \cdot \frac{2}{3} aaa \frac{3}{2}$$

Гений состоит из 1% вдохновения и 99% потения.

Эдисон

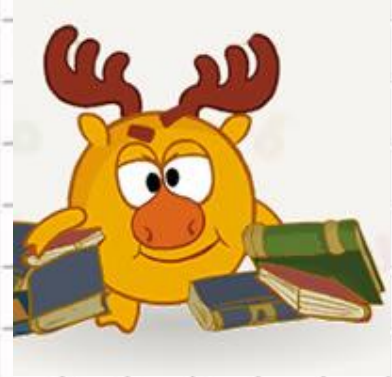

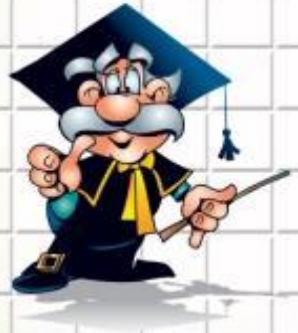