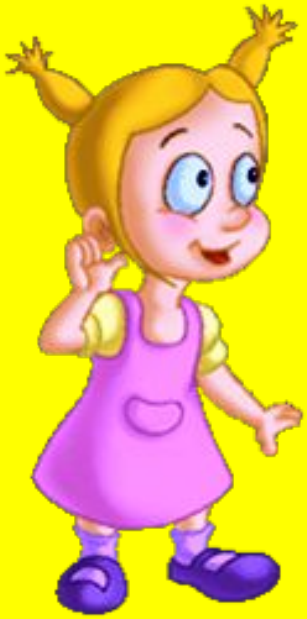

Математику, друзья,
Не любить никак
нельзя.
Очень строгая наука,
Очень точная наука,
Интересная наука –
Это математика!

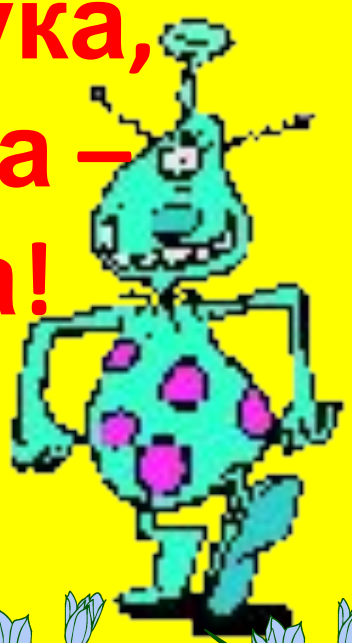

Устный счет

39 и 13

240 и 40

23 и 14

60 и 5

150 и 10

400 и 382

90 и 69

18 и 9

17 и 2

39 : 13 = **3**

240 : 40 = **6**

23 – 14 = **9**

60 : 5 = **12**

150 : 10 = 15

400 – 382 = **18**

90 – 69 = **21**

18 + 9 = **27**

17 · 2 = **34**

ЧЕТЫРЕХУГОЛЬНИКИ

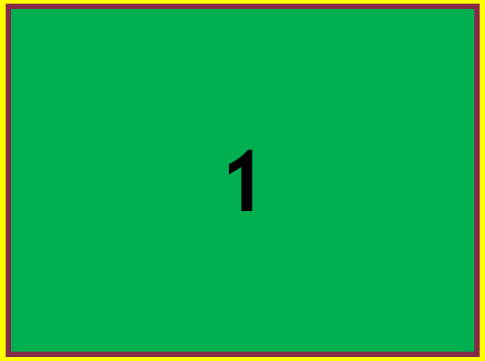

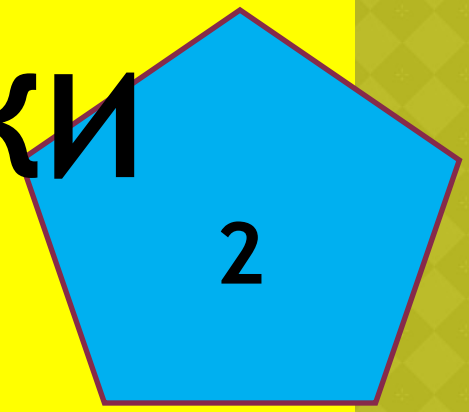

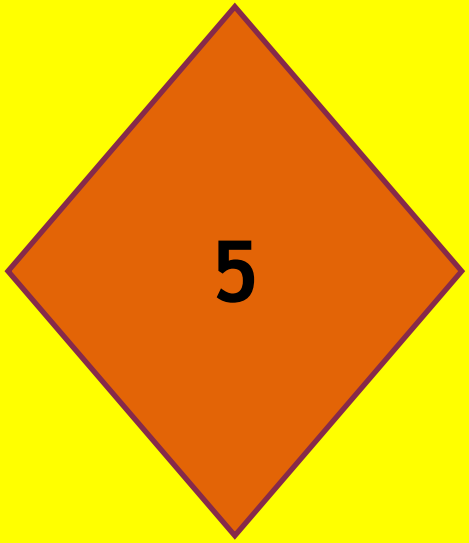

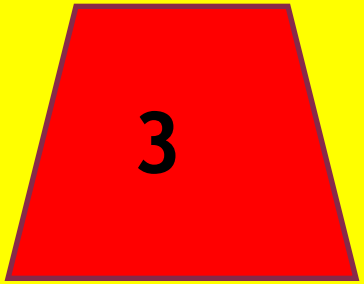

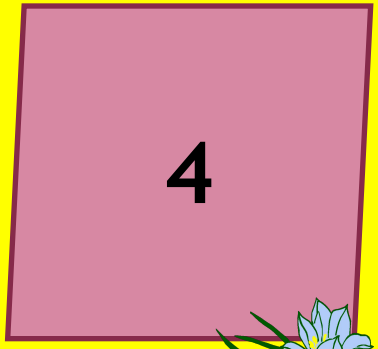

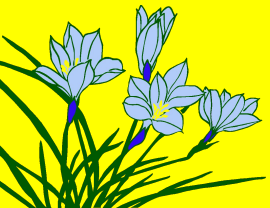

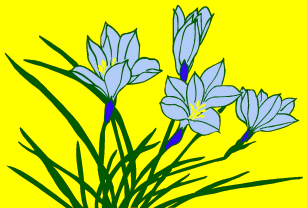

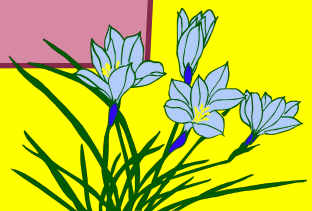

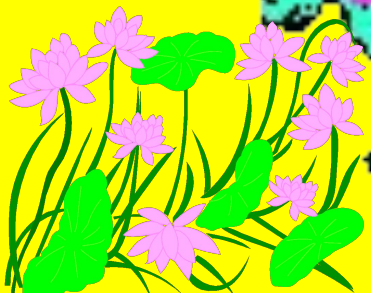

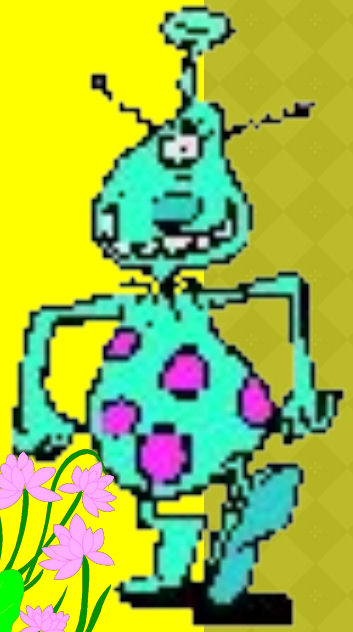

ПРЯМОУГОЛЬНИК

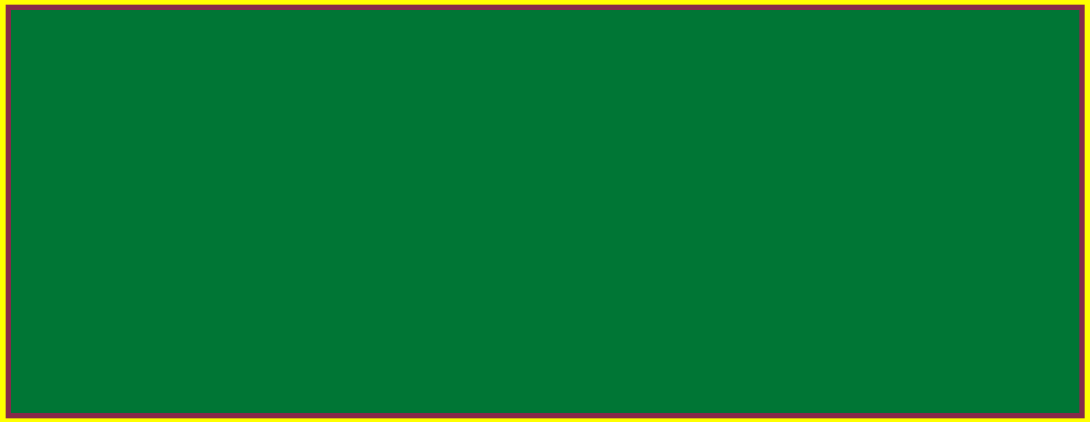

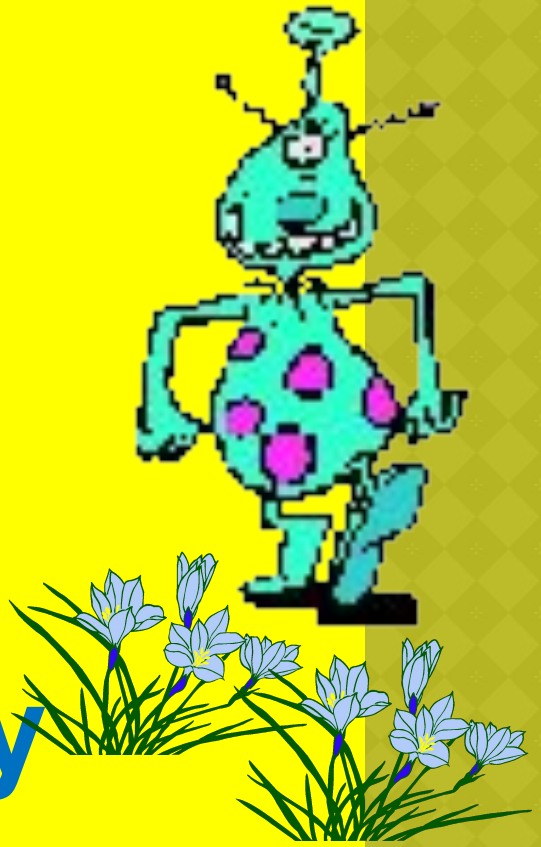

Четырехугольник, у которого все углы прямые

КВАДРАТ

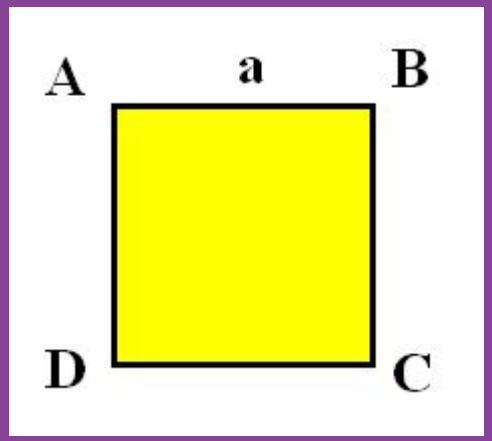

$$P = 4 \cdot a$$

Квадрат - прямоугольник, у которого все стороны равны и углы прямые.

ПРЯМОУГОЛЬНИК

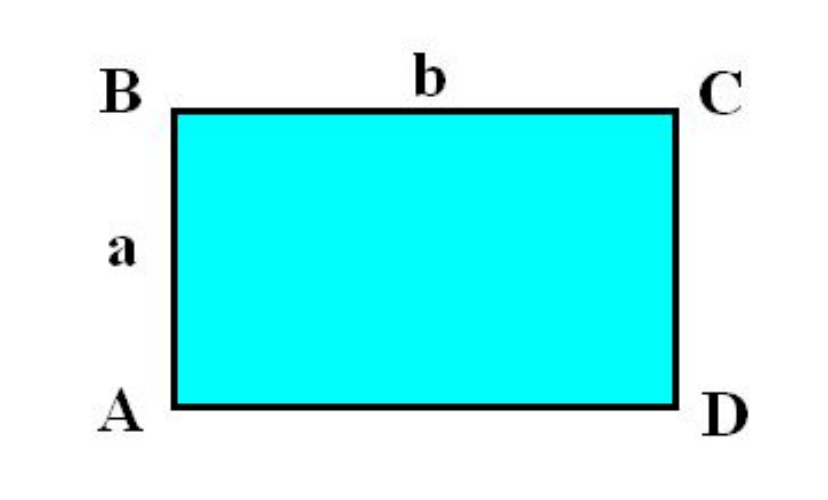

$$P = 2 \cdot (a + b)$$

Прямоугольник - четырехугольник, у которого противоположные стороны равны и все углы прямые.

прямоугольник

квадрат

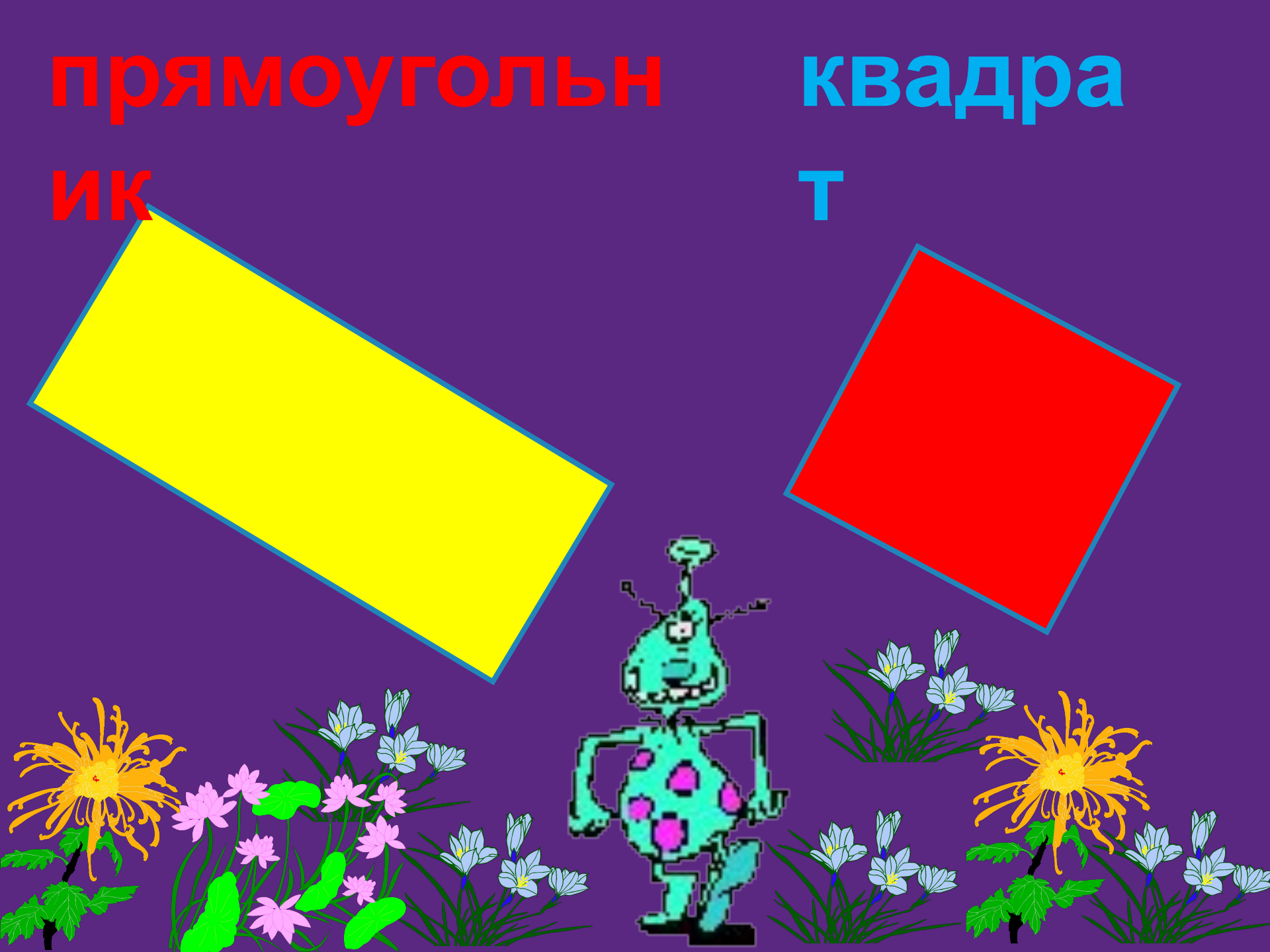

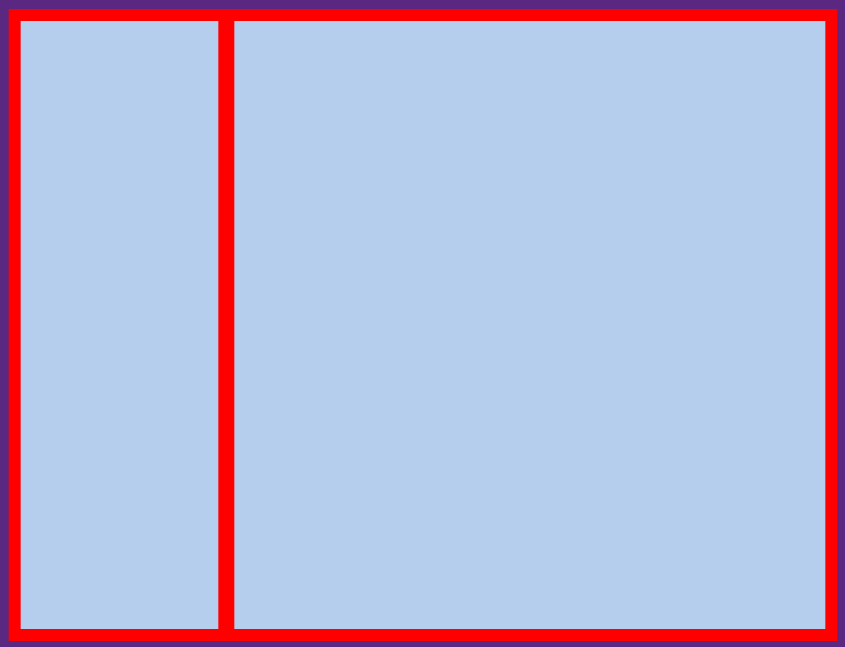

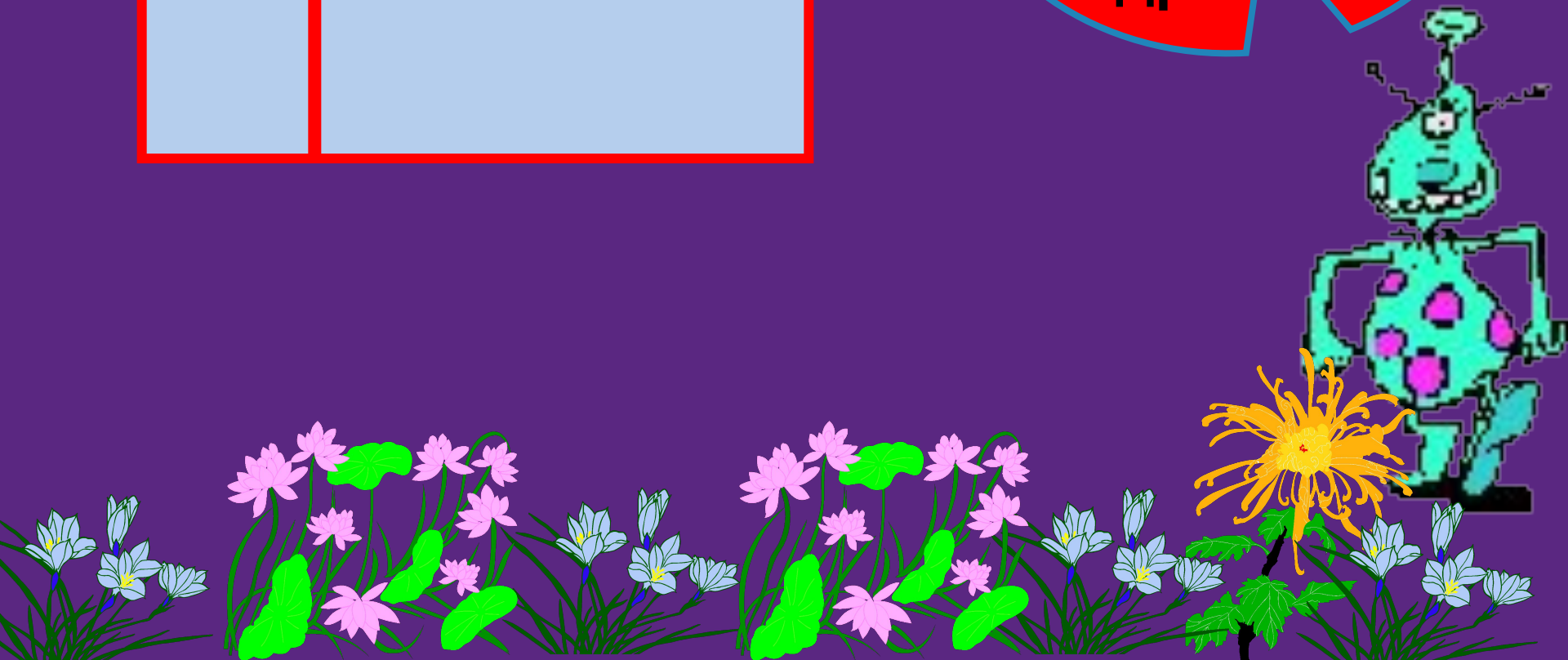

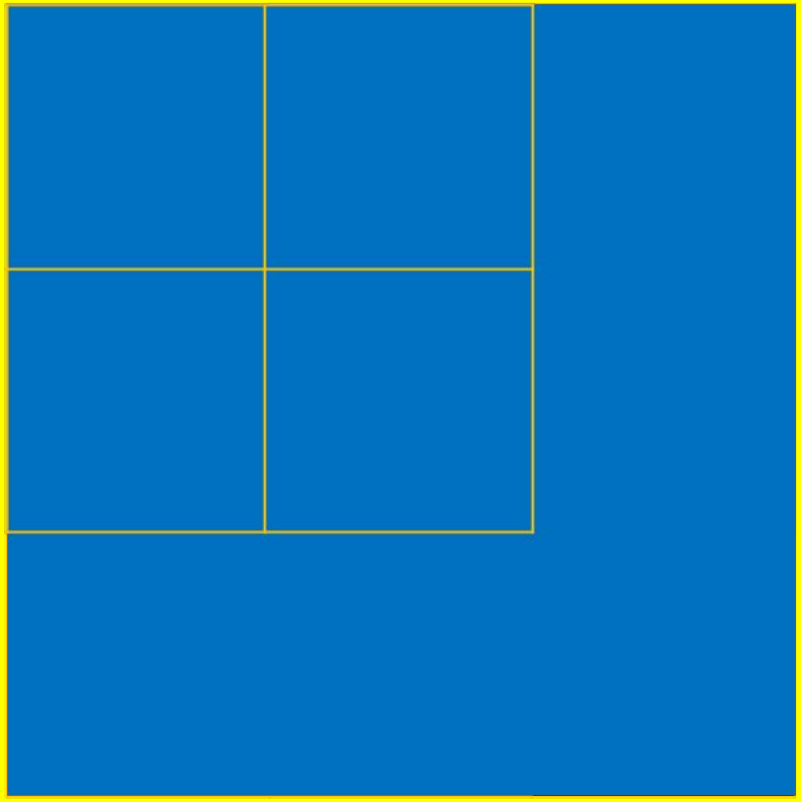

Сколько прямоугольников?
Квадратов?

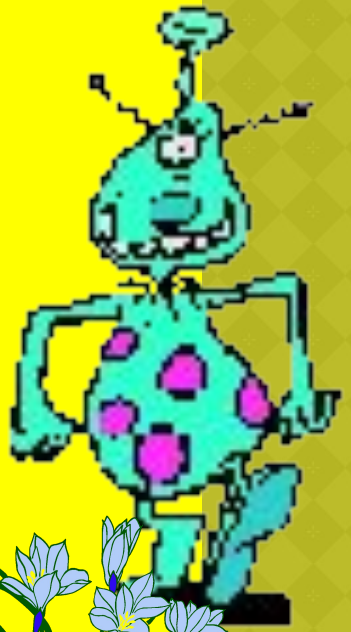

Сколько квадратов?

Найдите периметр фигуры

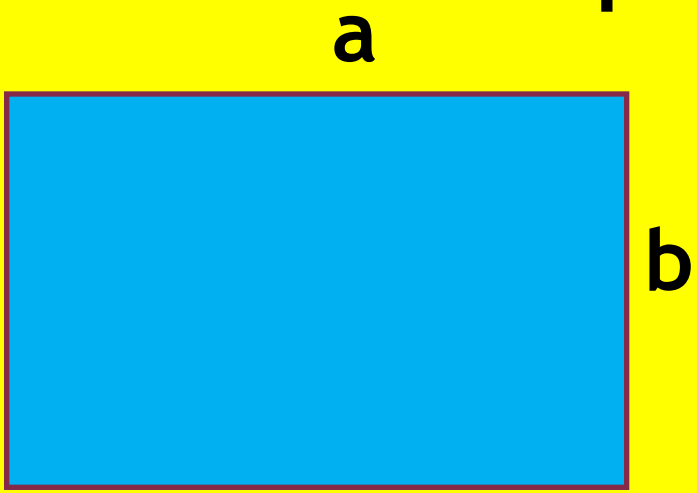

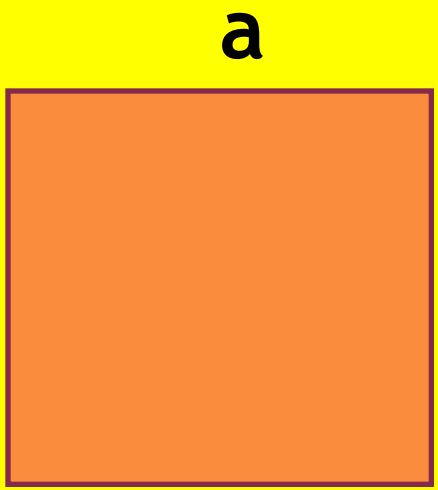

a = 4 см b= 12 см

Найдите периметр фигуры

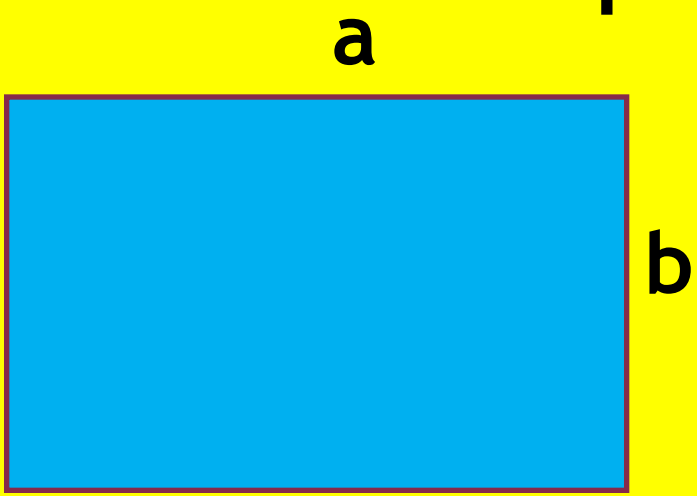

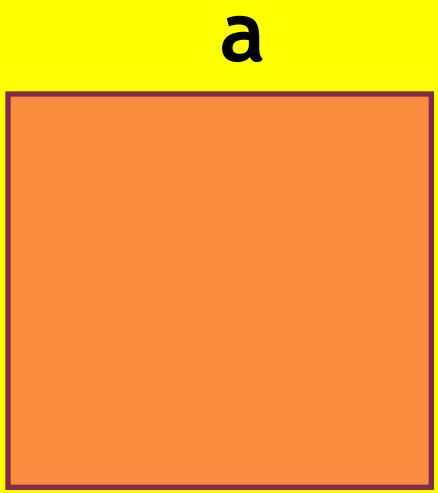

a = 4 см b= 12 см

$P=(a+b)\cdot 2$

$P = (4+12)\cdot 2=32$ см

$P=a\cdot 4$

$P = 4\cdot 4=16$ см