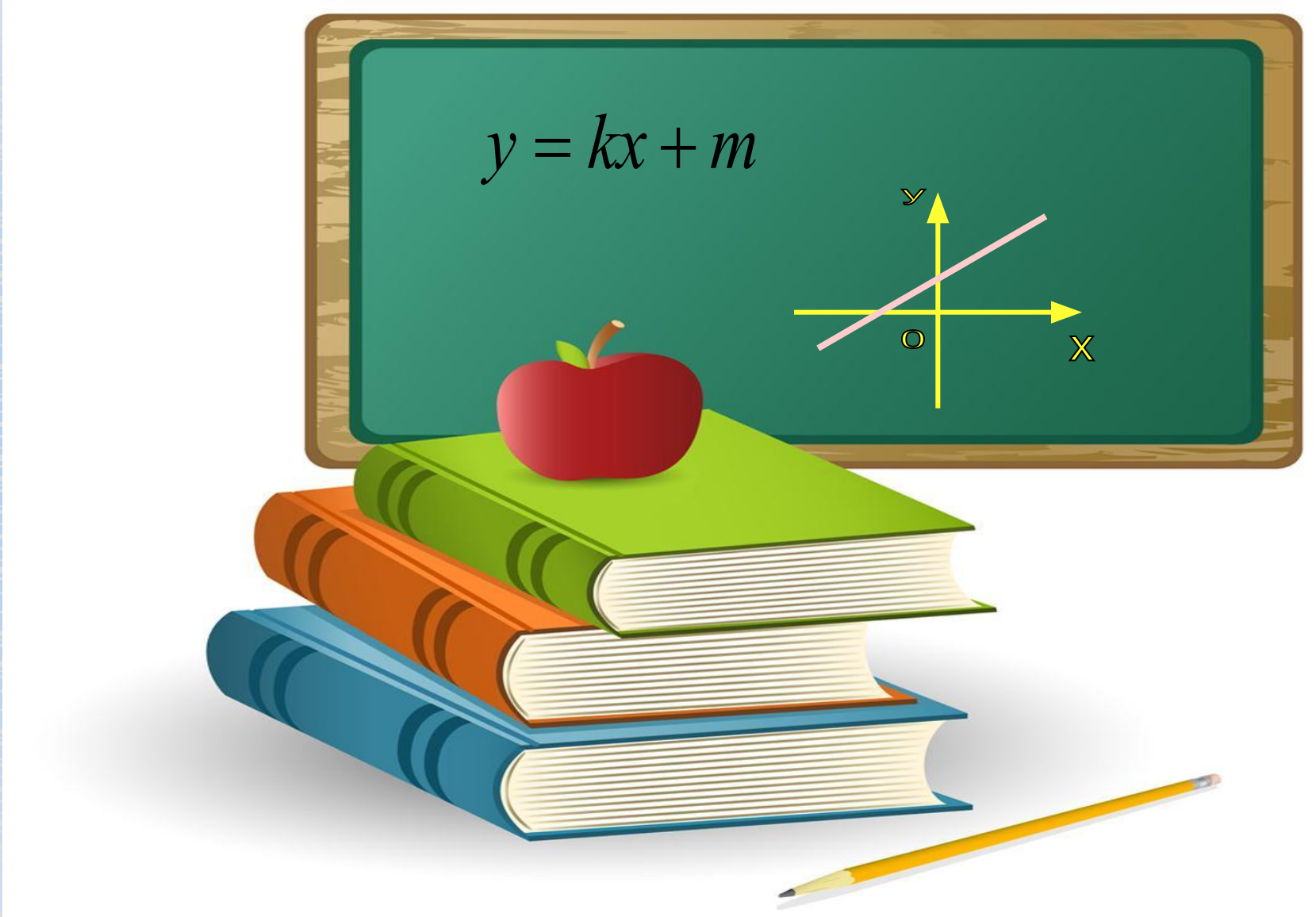
$y = kx + m$
y
O
x

Проверка домашнего задания

11	-16,5	(-2;-1)	3,1	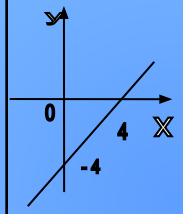	–1	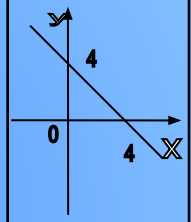	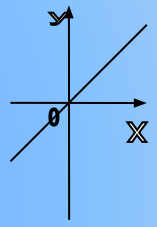	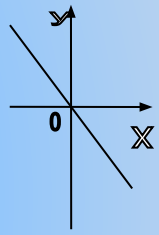	(0;5)
А	Л	Я	И	Г	Н	Й	Е	В	Ф

«ЛИНЕЙНАЯ ФУНКЦИЯ. Решение практических задач»

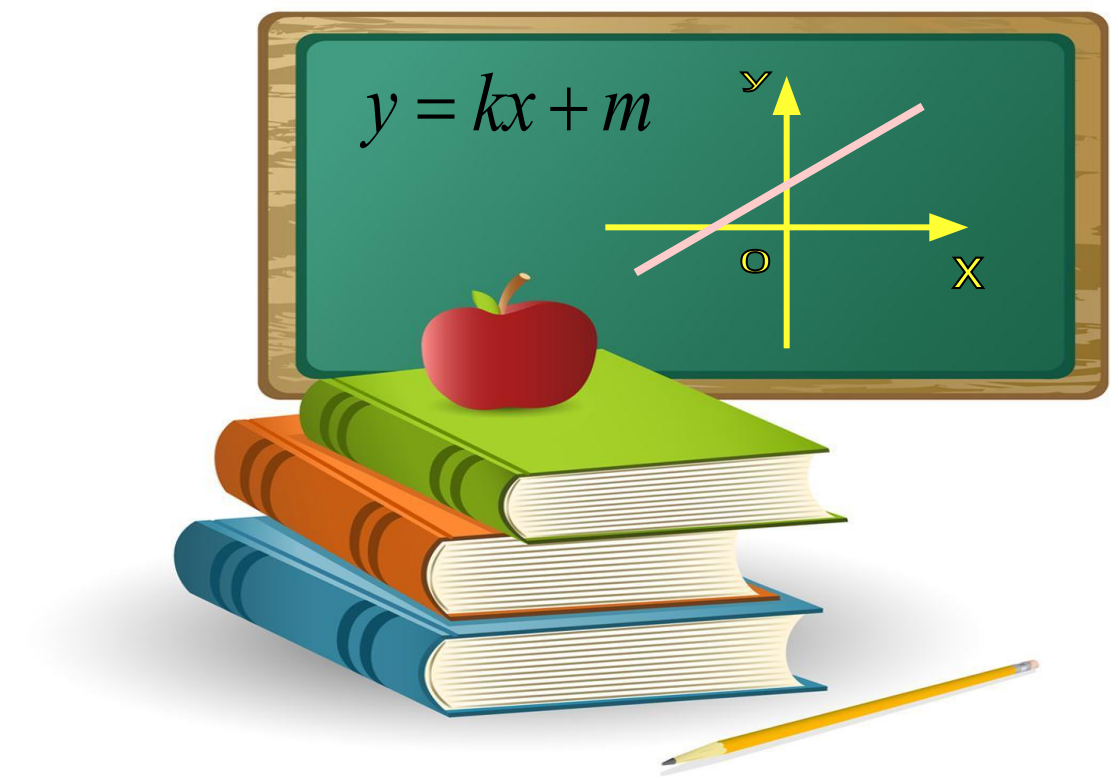

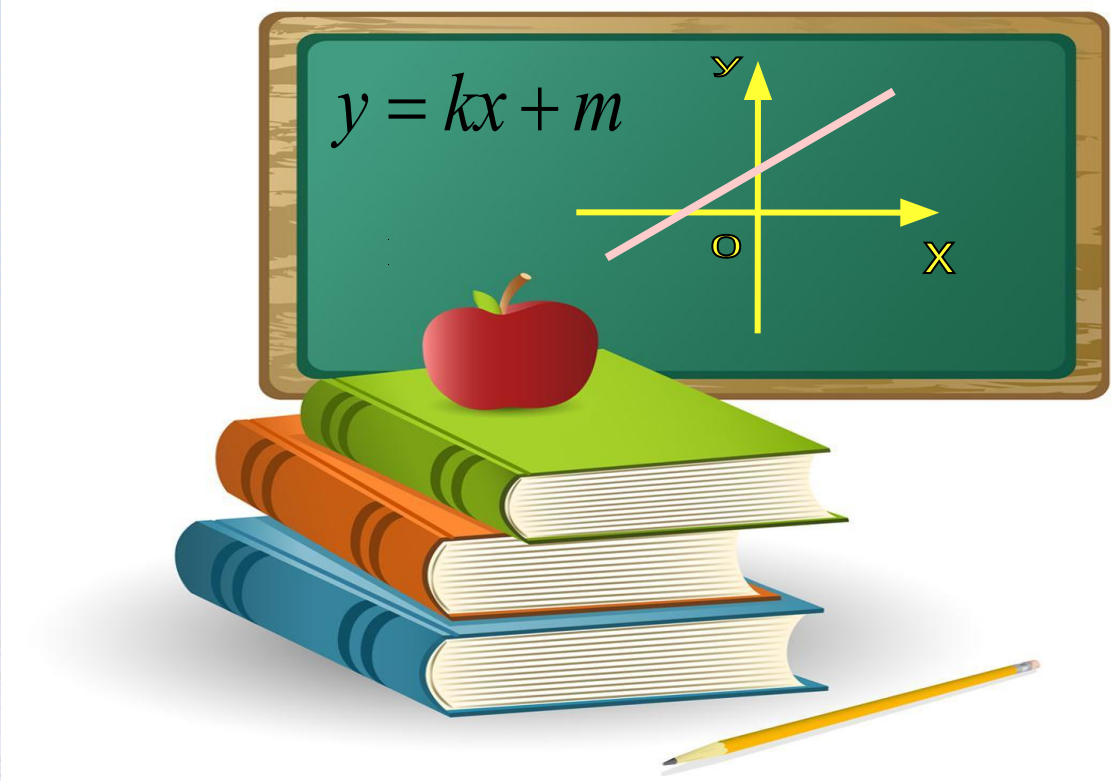

$$y = x^3 + 4$$

$$y = -x - 6$$

$$y = \frac{2}{x} + 1$$

$$y = \frac{5x}{6} - 4$$

$$y = -3x$$

$$y = 2x + 3$$

Определение

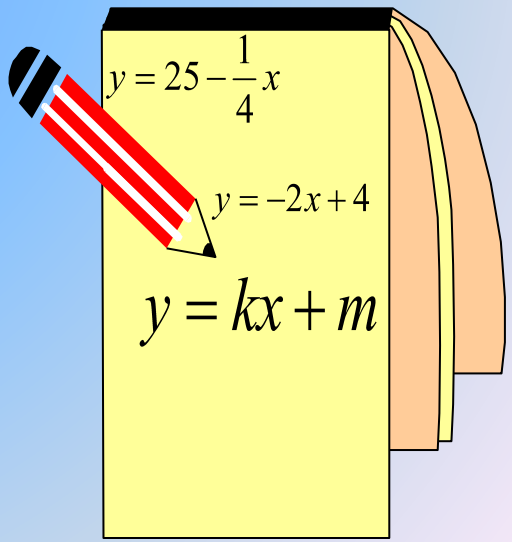

***Линейной* функцией называется функция, заданная формулой**

$$y = kx + m,$$

где k, m – заданные числа,

x - аргумент,

y – значение функции.

«ЛИНЕЙНАЯ ФУНКЦИЯ. Решение практических задач»

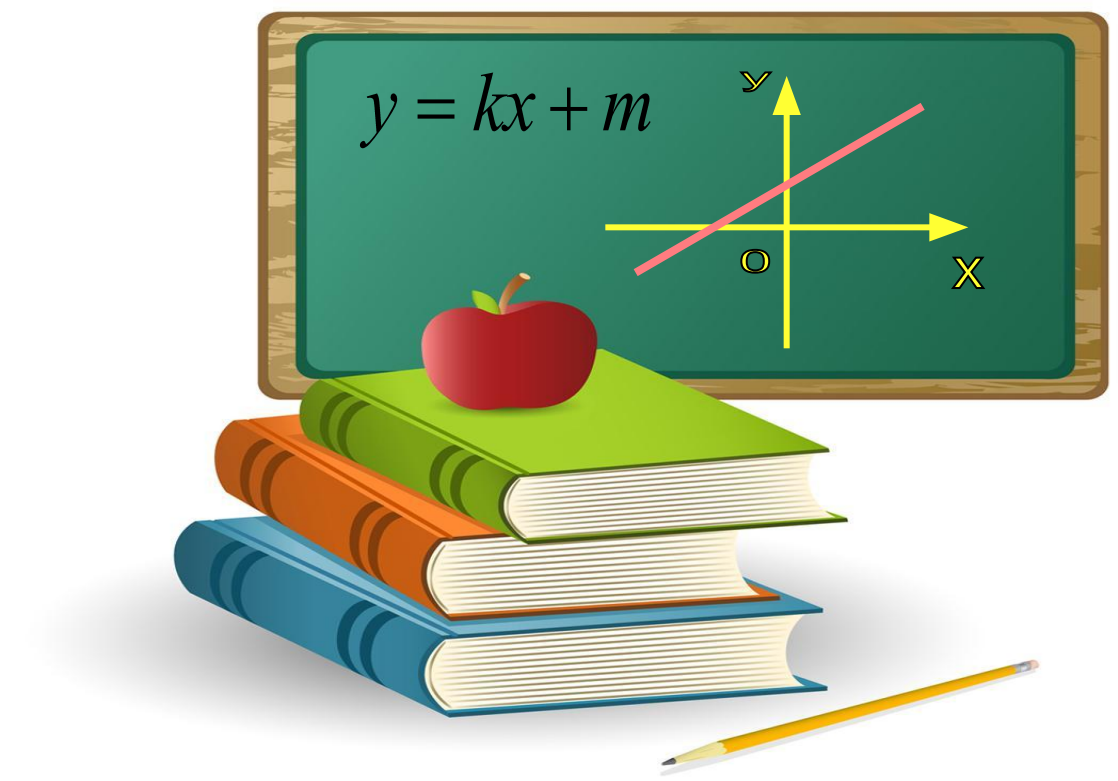

Задание № *1*

$$y = 2x + 3$$

X	**-2**	**4,2**	**-6**	**3,6**
У	**-1**	**11,4**	**-9**	**10,2**

Задание № *1*

$$y = -0{,}5x + 3{,}5$$

M(5;7) K(7;0) L(2;3) N(0; 3,5)

График линейной функции

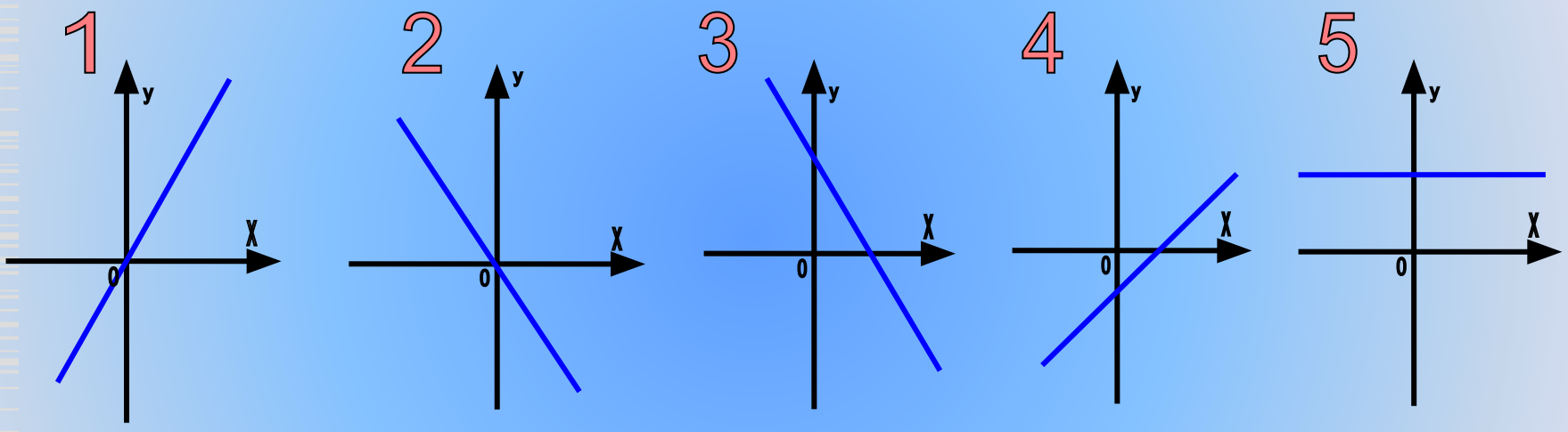

$k>0\ m=0$ $k<0\ m=0$ $k<0\ m>0$ $k>0\ m<0$ $k=0\ m>0$

Построение графика линейной функции

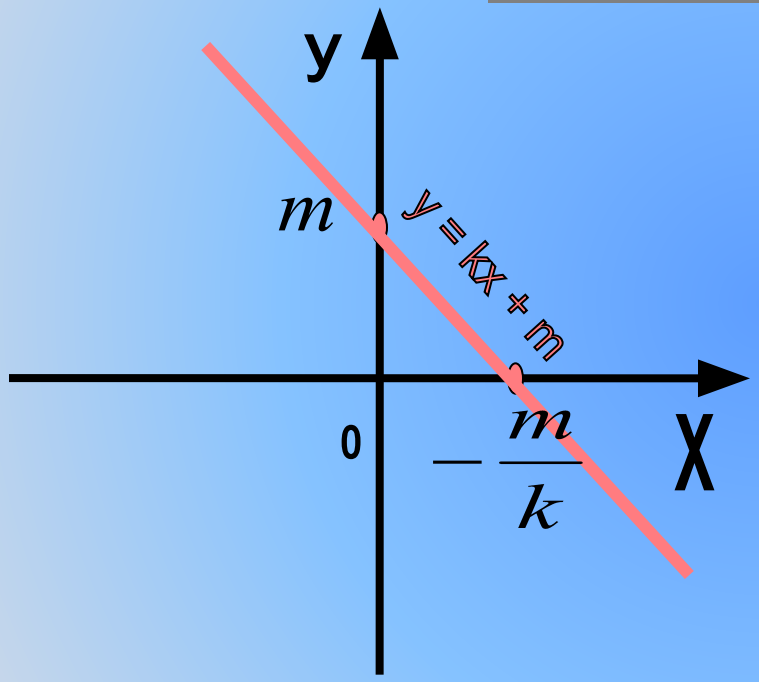

x	0	$-\frac{m}{k}$
y	m	0

«ЛИНЕЙНАЯ ФУНКЦИЯ. Решение практических задач»

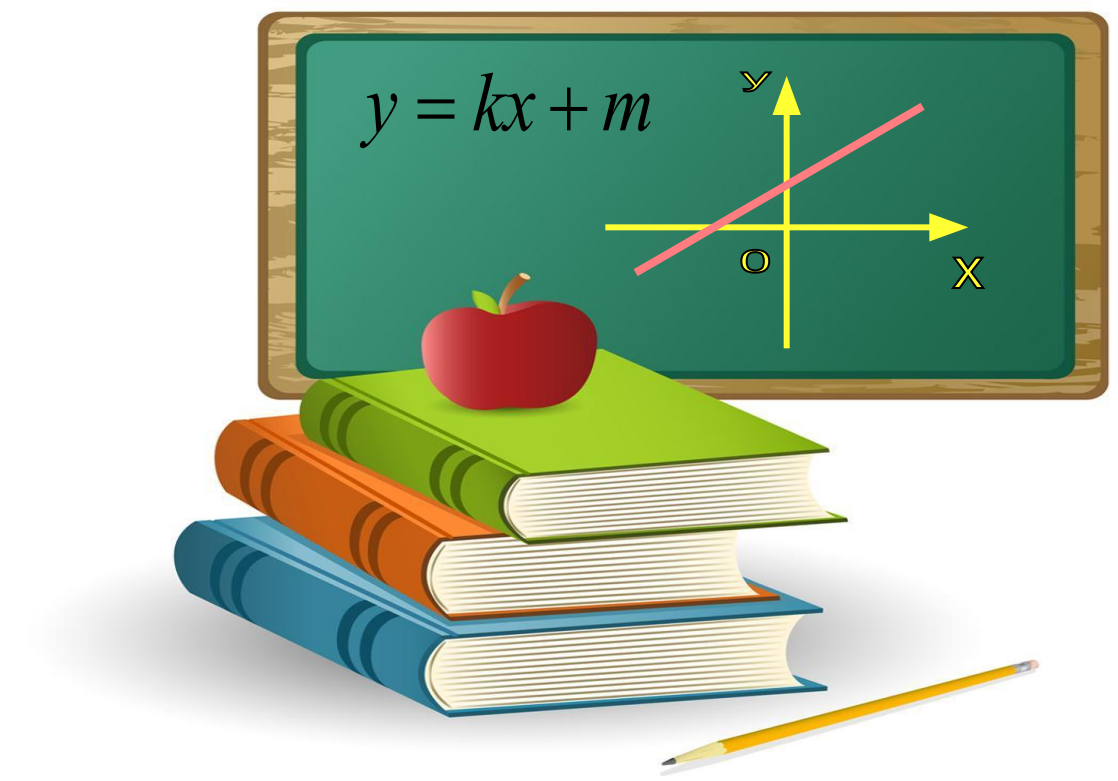

Взаимное расположение графиков линейных функций

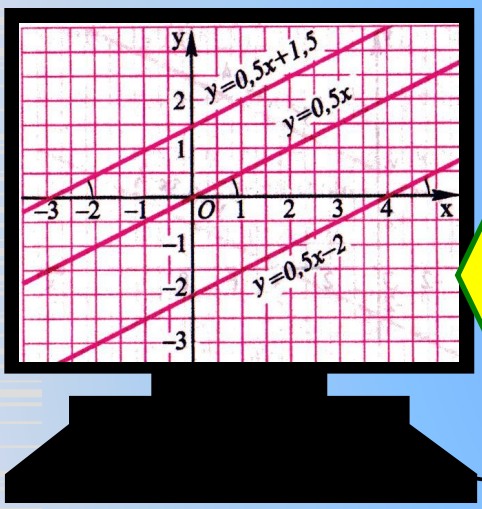

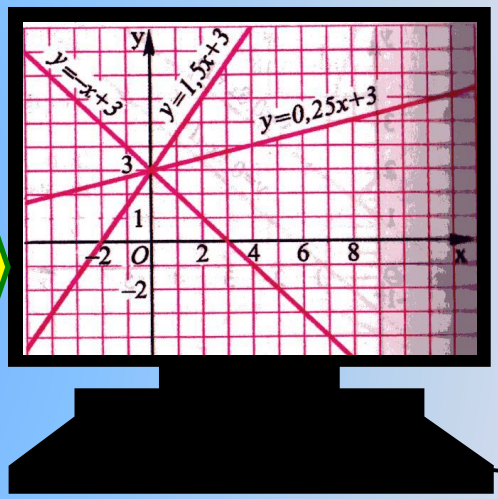

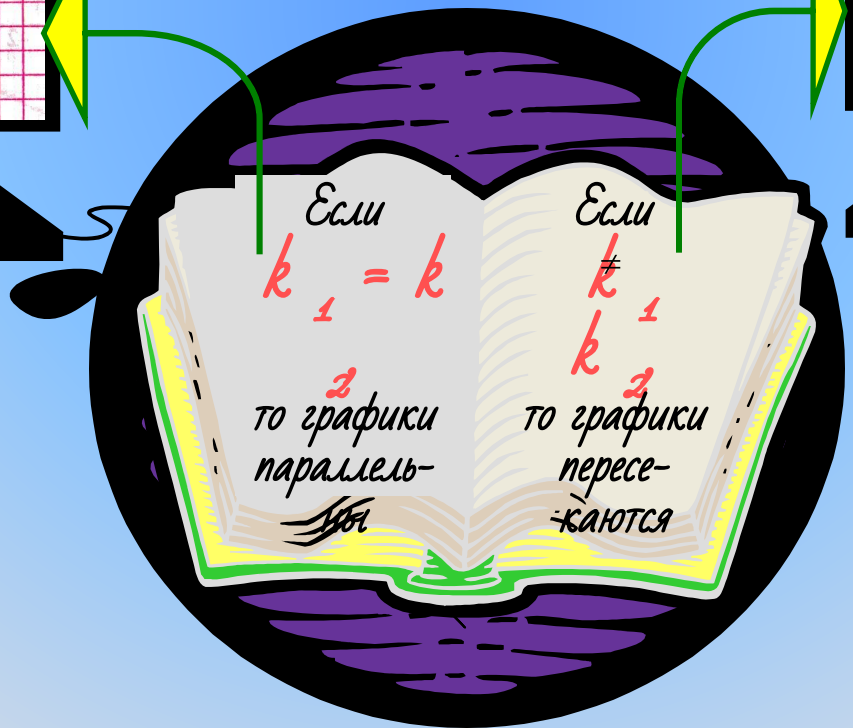

$$y = k_1 x + b_1$$

$$y = k_2 x + b_2$$

«ЛИНЕЙНАЯ ФУНКЦИЯ. Решение практических задач»

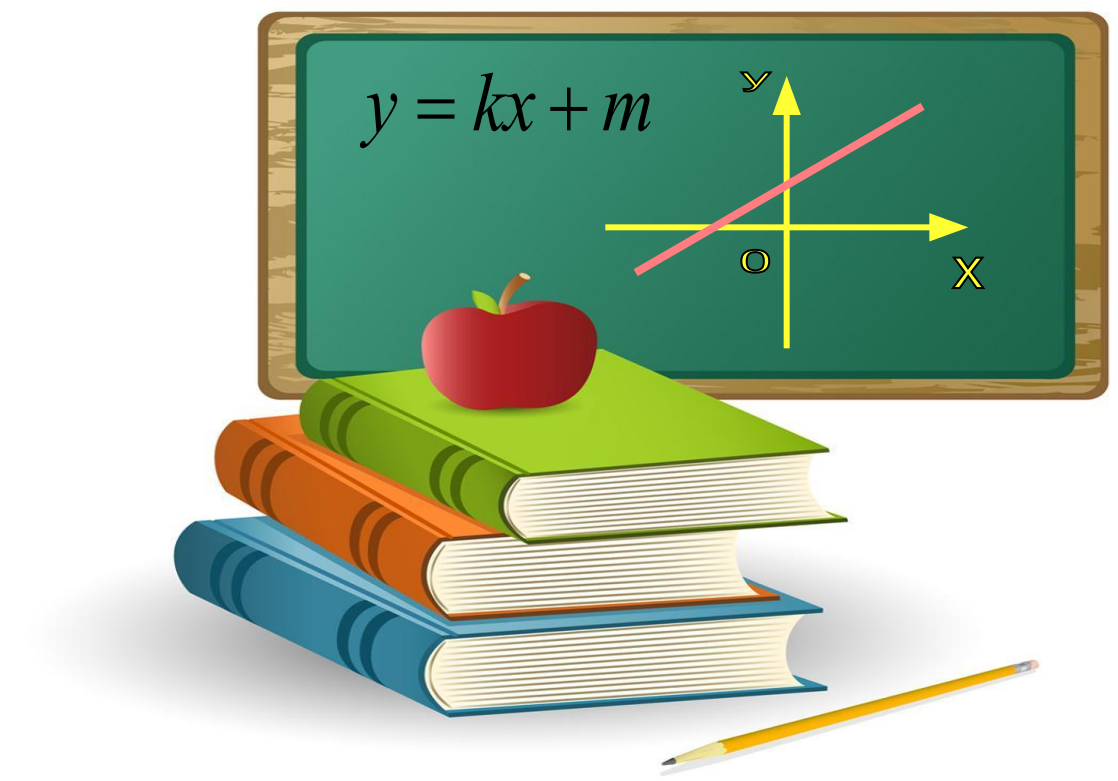

Задание № 3

$$y = -2x + 3 \quad на [1;4]$$

$$y(1) = -2 \cdot 1 + 3 = 1$$ - наибольшее

$$y(4) = -2 \cdot 4 + 3 = -5$$ - наименьшее

Задание № 3

$$y = 5x - 3 \qquad на\left[-1;3\right]$$

$$y(-1) = 5 \cdot (-1) - 3 = -8$$ - наименьшее

$$y(3) = 5 \cdot 3 - 3 = 12$$ - наибольшее

«ЛИНЕЙНАЯ ФУНКЦИЯ. Решение практических задач»

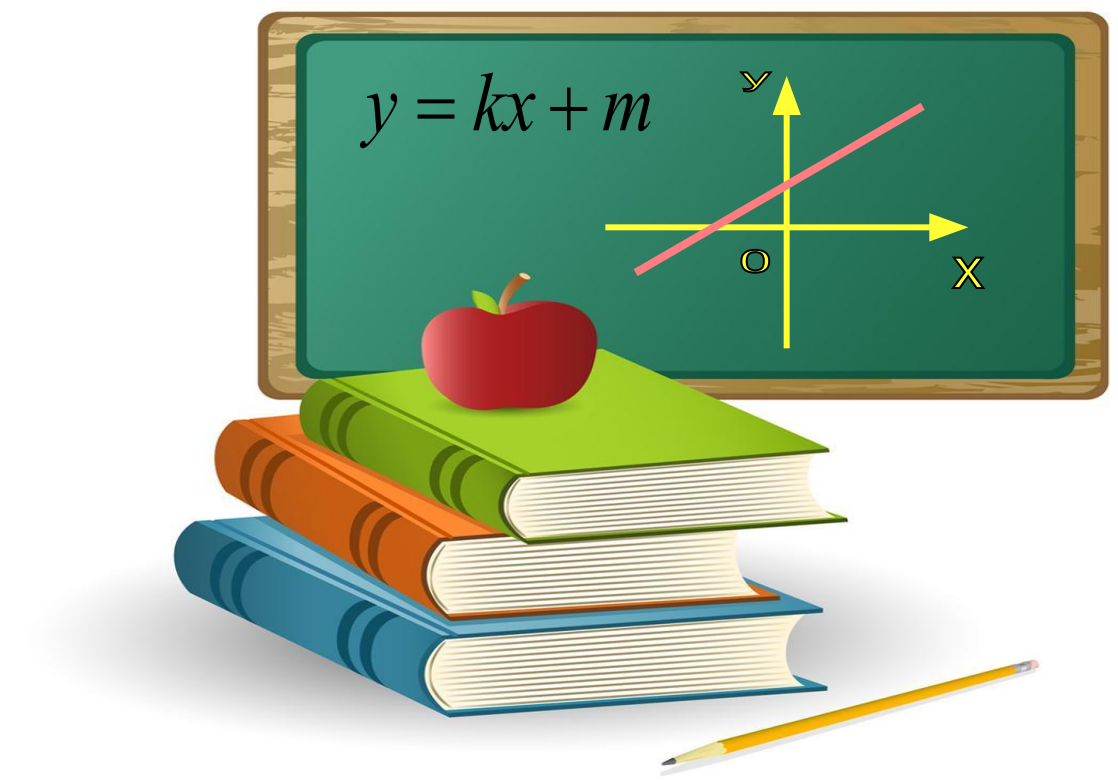

Итог

22-26- 5"18-21- 4"13-17- 3"

«ЛИНЕЙНАЯ ФУНКЦИЯ. Решение практических задач»

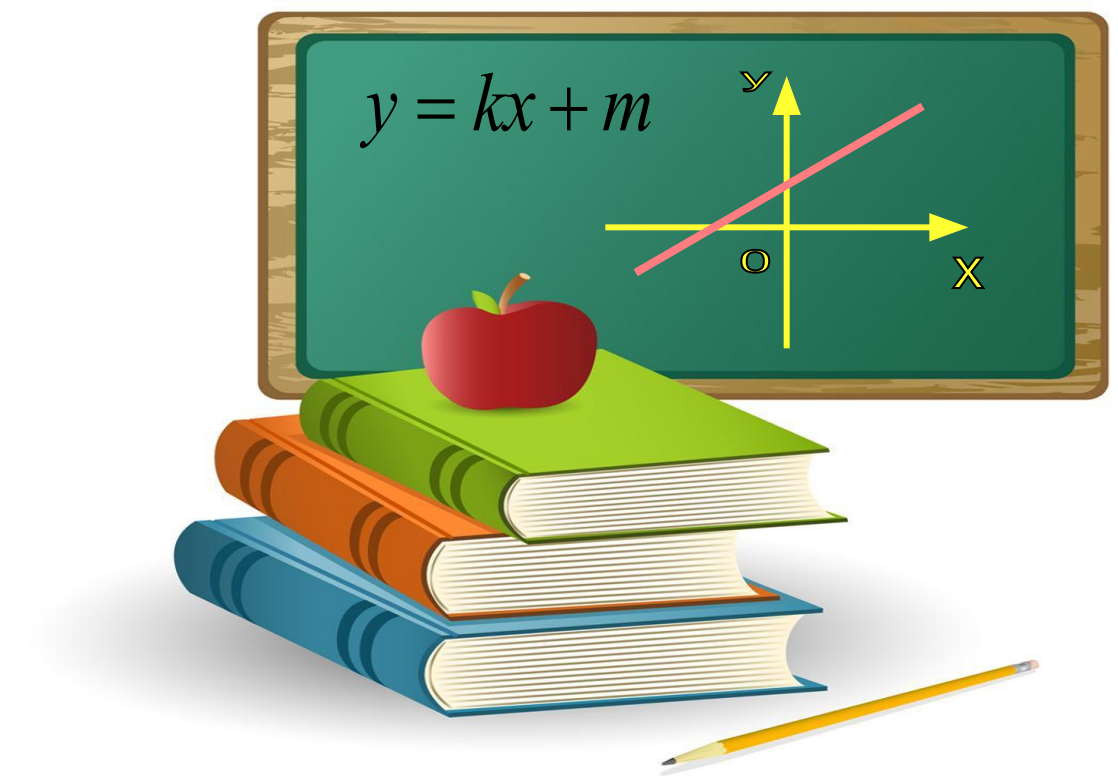