Правила дорожного движения

1.

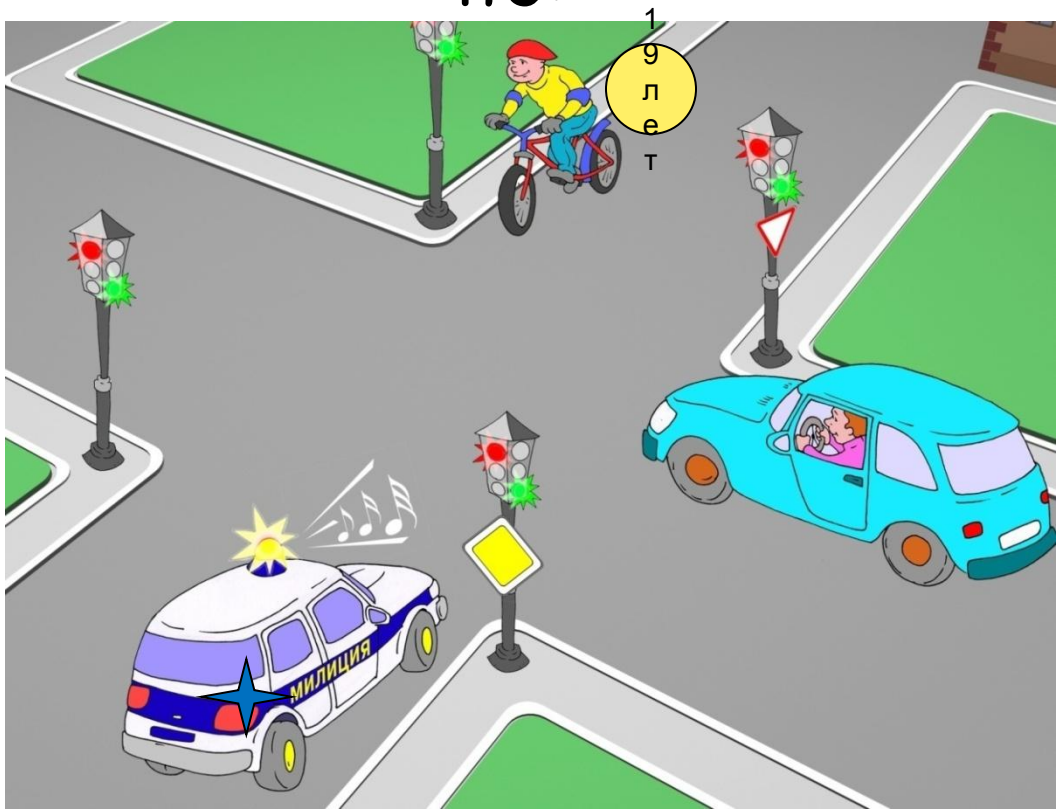

Велосипедист проедет последним потому, что:

- 1 – ему горит красный сигнал светофора
- 2 – потому что первым проедет автомобиль с включенным проблесковым маячком и звуковым сигналом
- 3 – оба варианта верны

2.

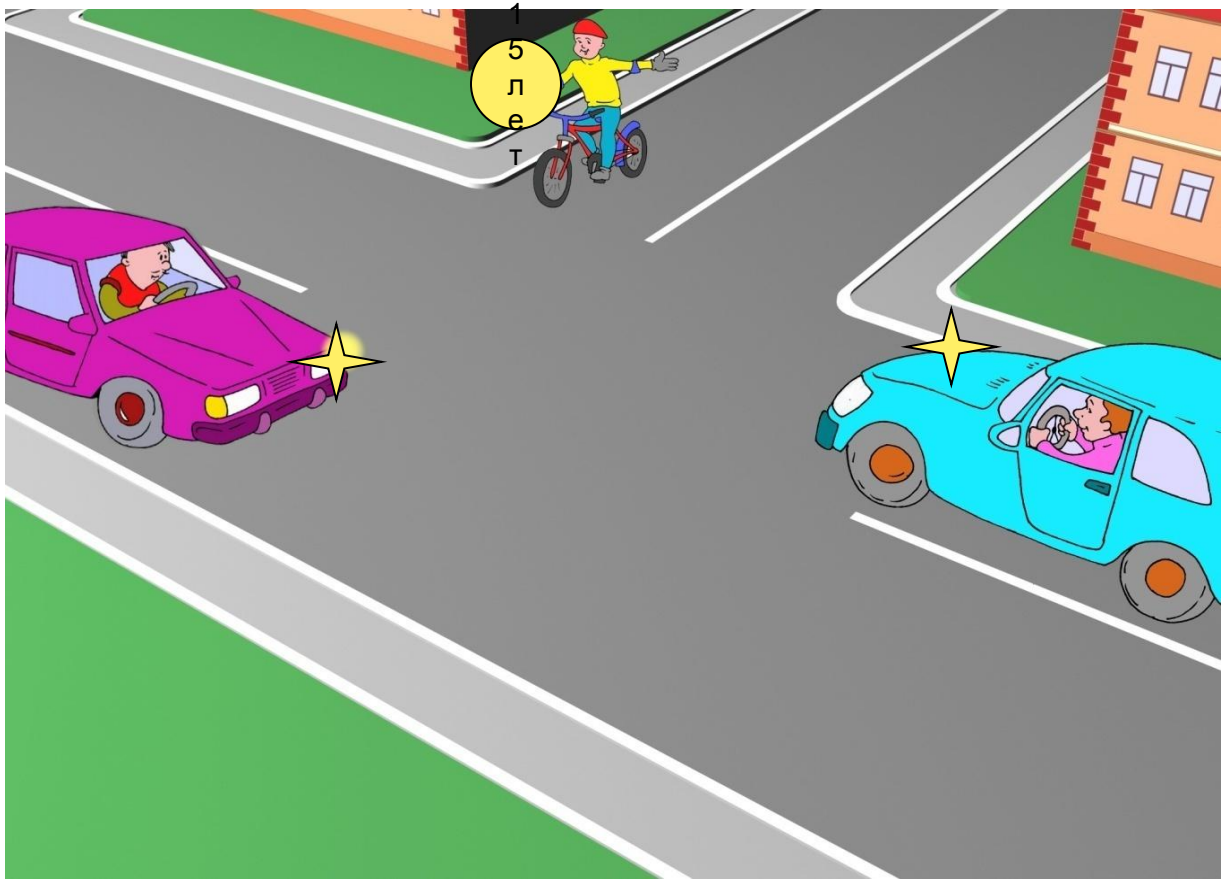

Может ли велосипедист повернуть налево?

- 1 – может, потому что дорога имеет по одной полосе для движения в каждом направлении
- 2 – не может, потому что ему только 15 лет

3.

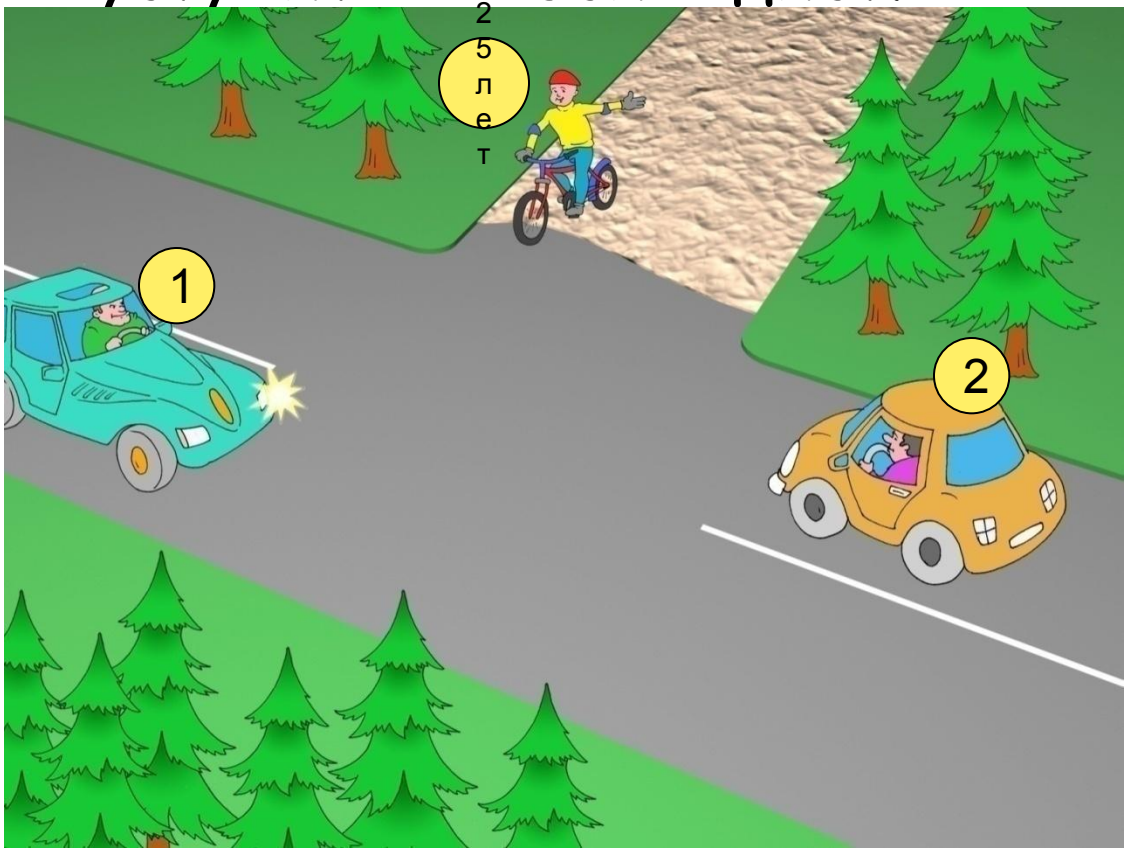

Кому должен уступить велосипедист?

- 1 – участнику № 1
- 2 – участнику № 2
- 3 – участникам №№ 1,2

4.

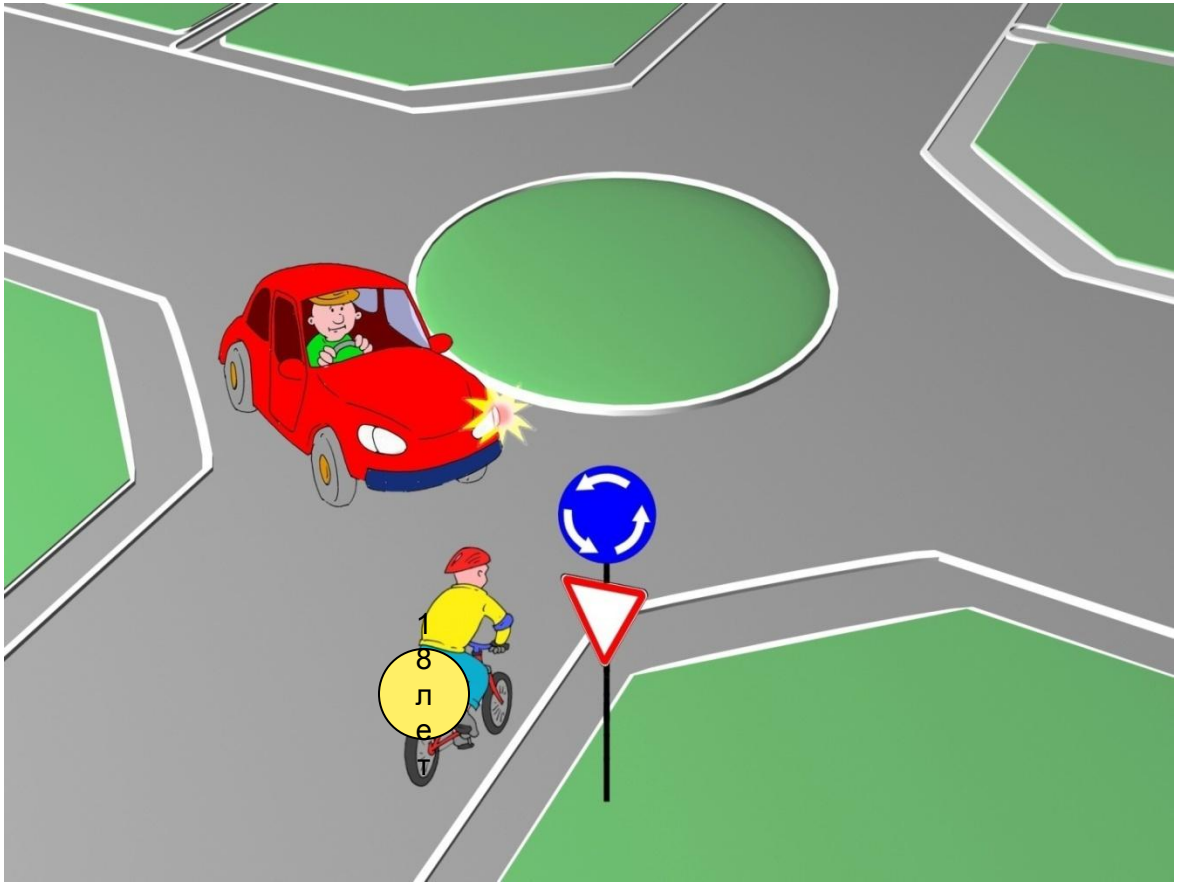

Велосипедист уступит дорогу автомобилисту, потому что:

- 1 – он является помехой справа для автомобиля
- 2 – для него действует знак «Уступи дорогу»

5.

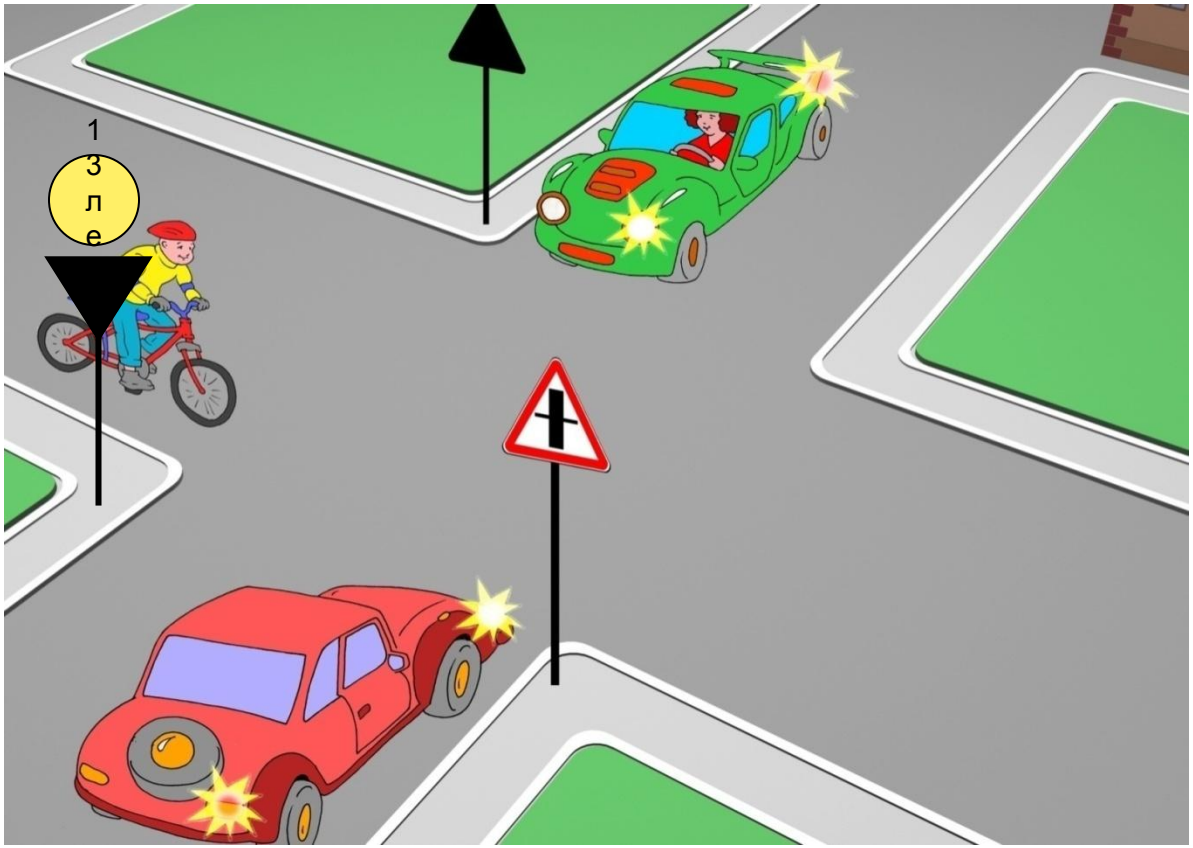

Велосипедист должен уступить дорогу автомобилистам, потому что:

- 1 – он движется по второстепенной дороге
- 2 – у него помеха справа
- 3 – он не может двигаться по проезжей части

6.

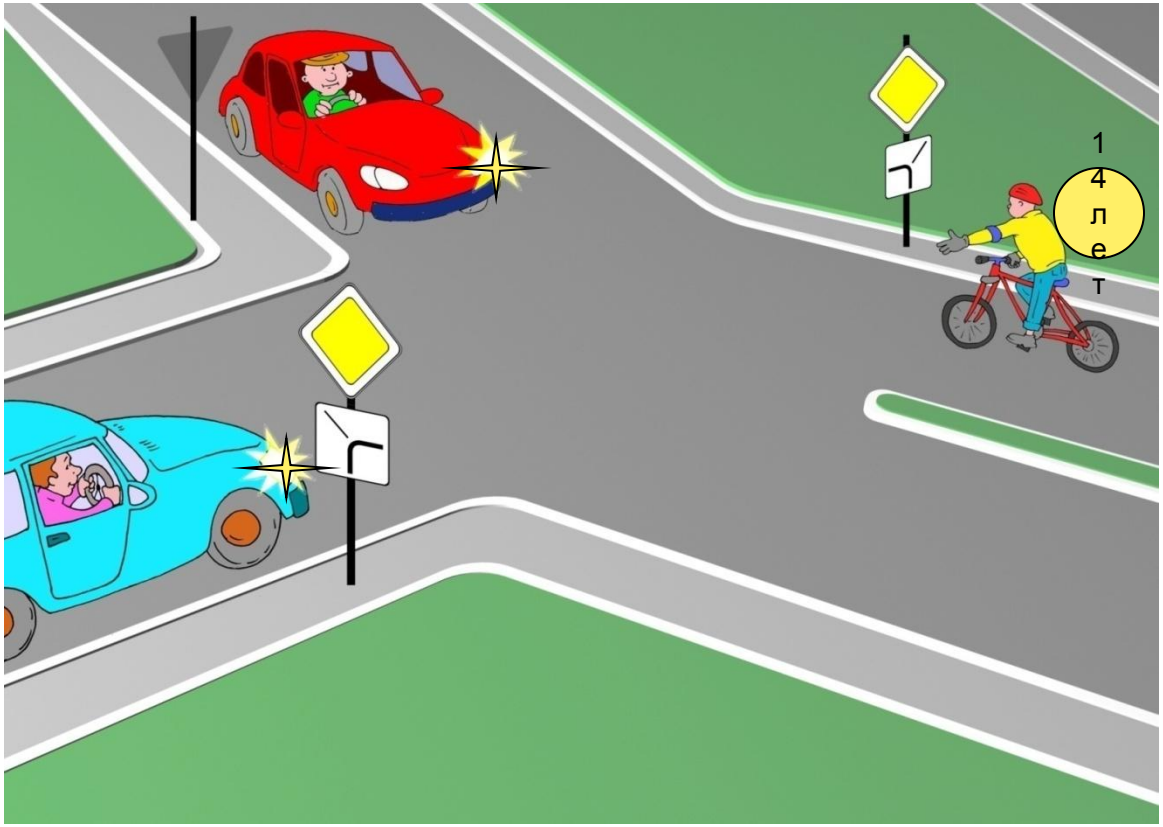

Может ли велосипедист повернуть налево?

- 1 – да
- 2 – нет

7.

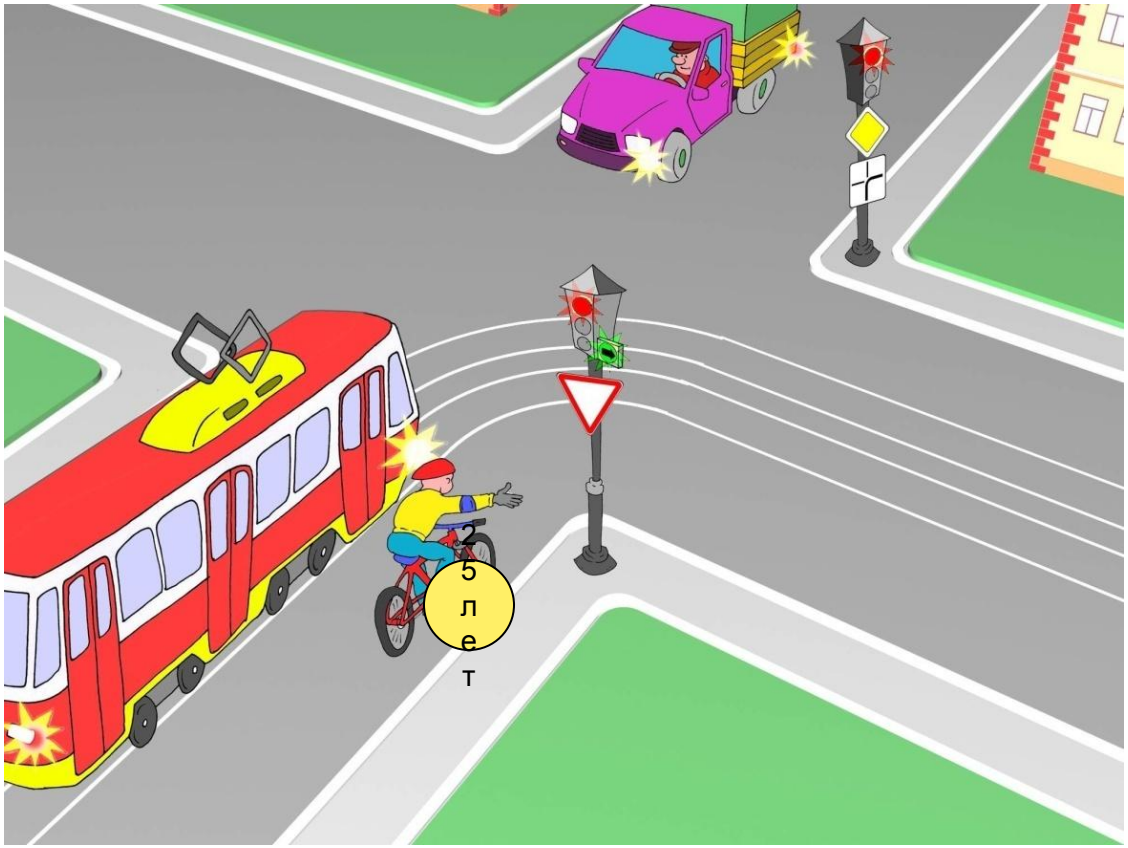

Имеет ли право велосипедист проехать перекресток?

- 1 – да
- 2 – нет

8.

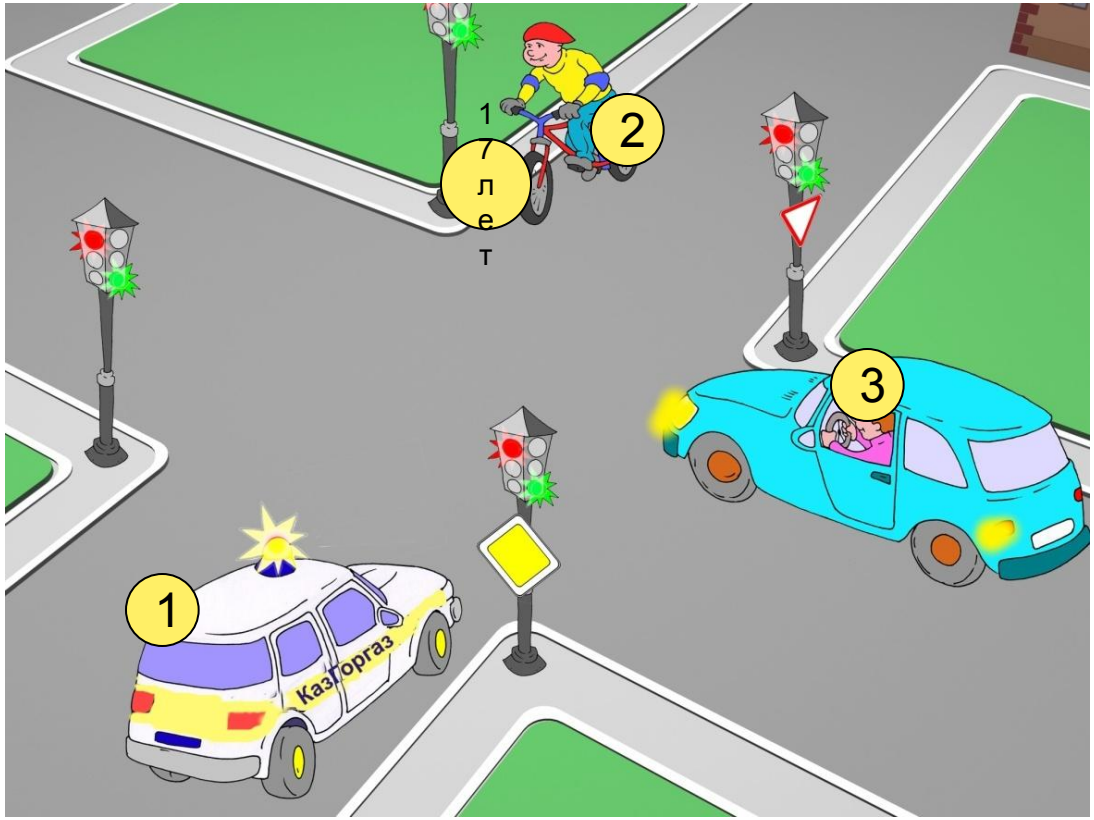

Участник № 1 проедет перекресток первым, потому что:

- 1 – у него включен проблесковый маячок
- 2 – он движется по главной дороге
- 3 – первым перекресток проедет участник № 3

9.

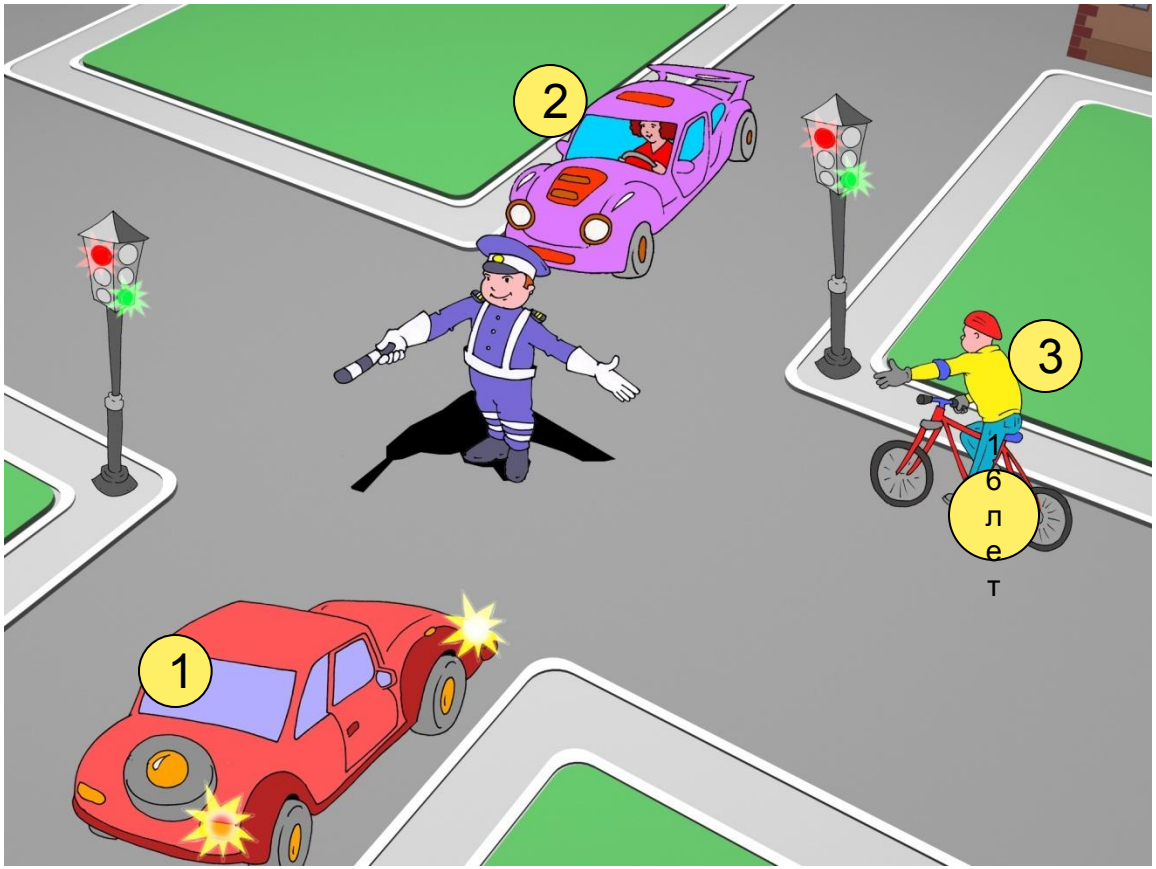

Кому разрешено проехать перекресток?

- 1 – участникам №№ 1,2
- 2 – участникам №№ 2,3
- 3 – участникам №№ 1,3
- 4 – участникам №№ 1,2,3

10.

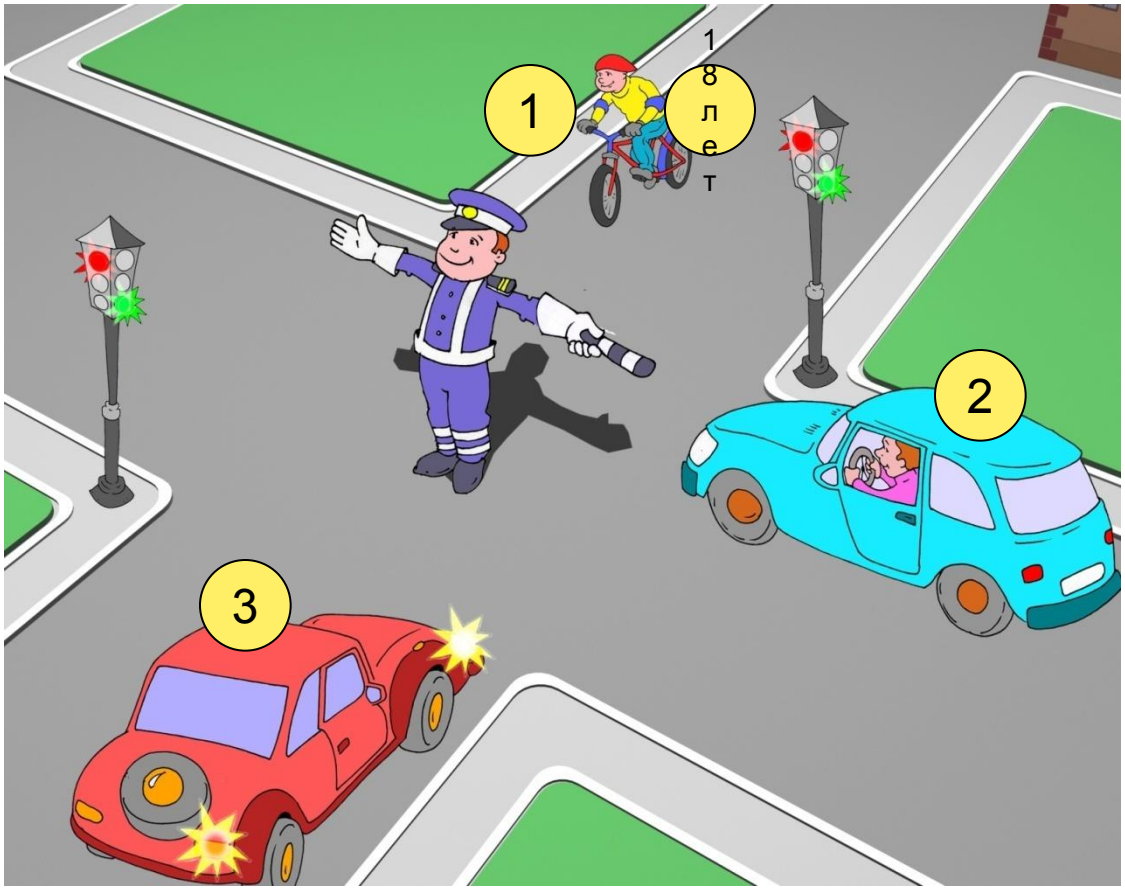

Разрешено ли велосипедисту проехать перекресток?

- 1 – да
- 2 – нет

11.

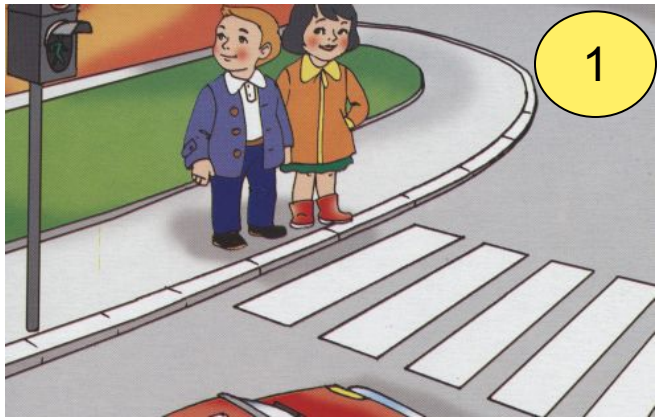

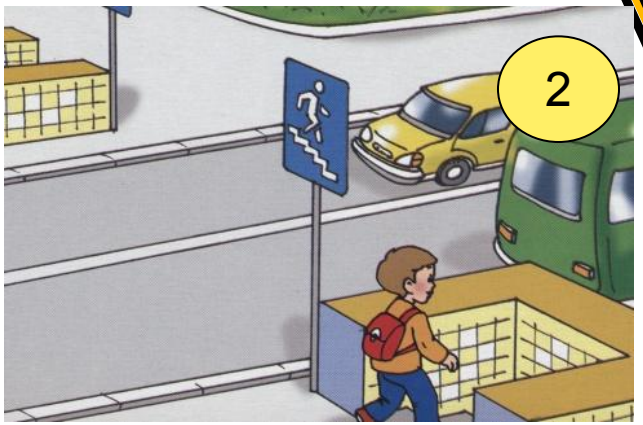

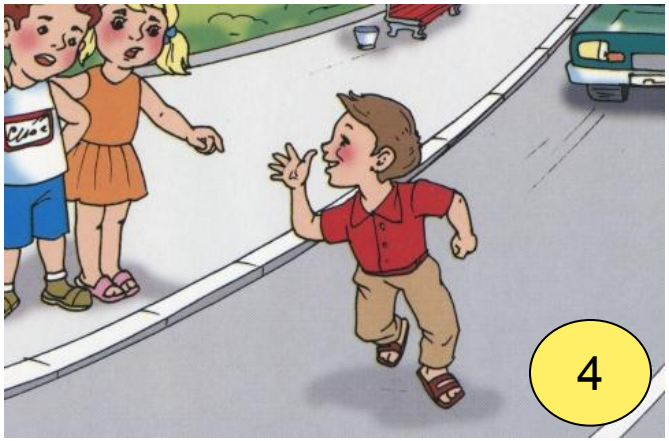

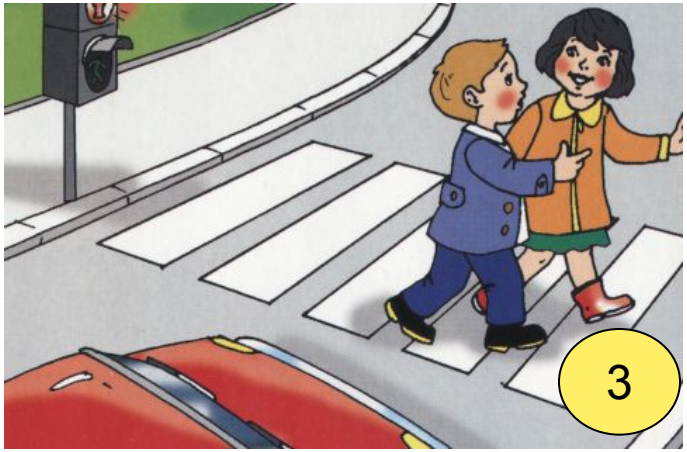

На какой картинке пешеход ведет себя безопасно? (может быть несколько вариантов ответа)

- 1 – на картинке № 1
- 2 – на картинке № 2
- 3 – на картинке № 3
- 4 – на картинке № 4

12.

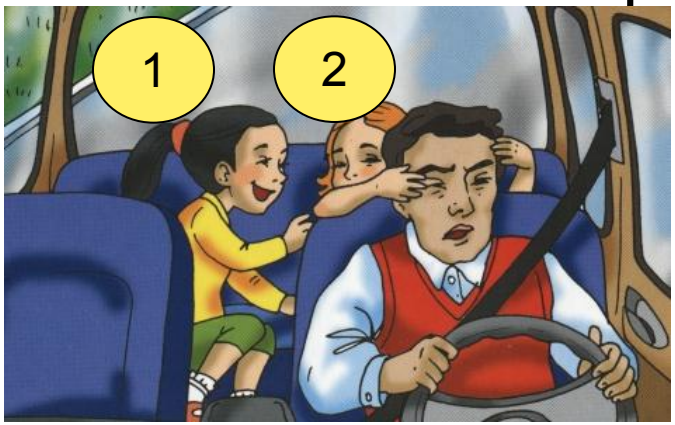

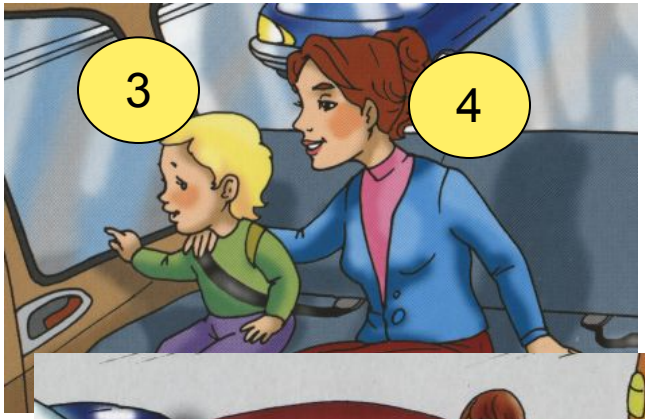

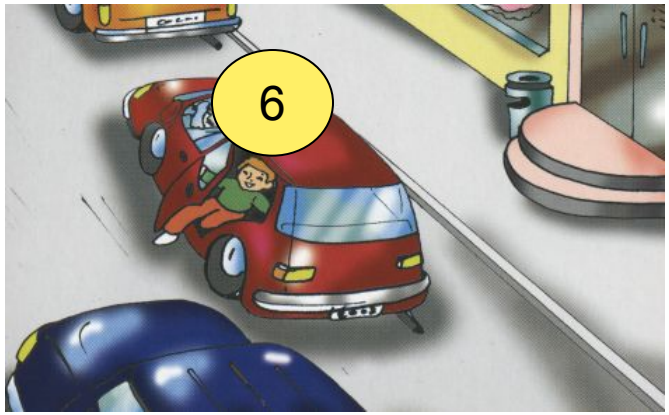

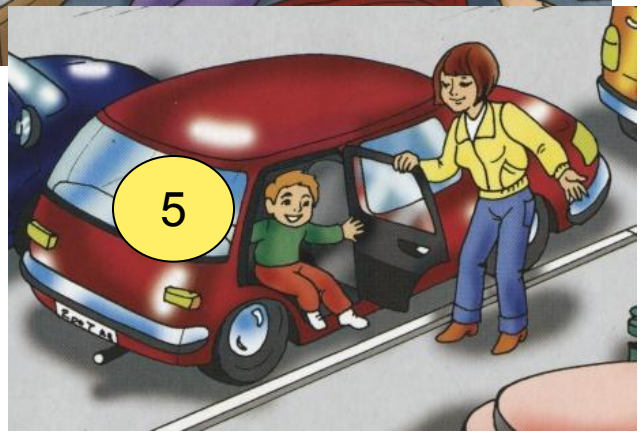

Кто из пассажиров не нарушает ПДД (дети старше 12 лет)?

- 1 – пассажир № 3, 5
- 2 – пассажир № 6
- 3 – пассажиры №№ 1,2
- 4 – пассажиры №№ 3,4

13.

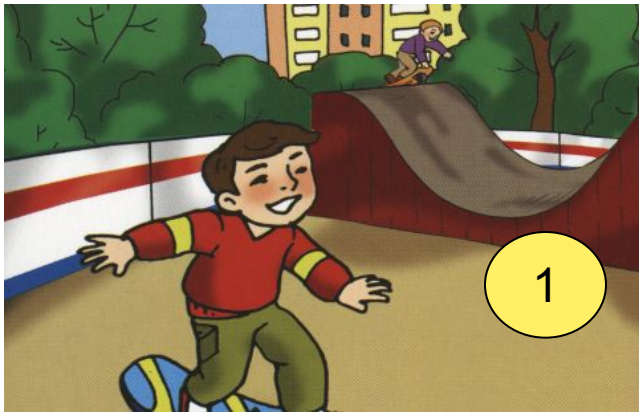

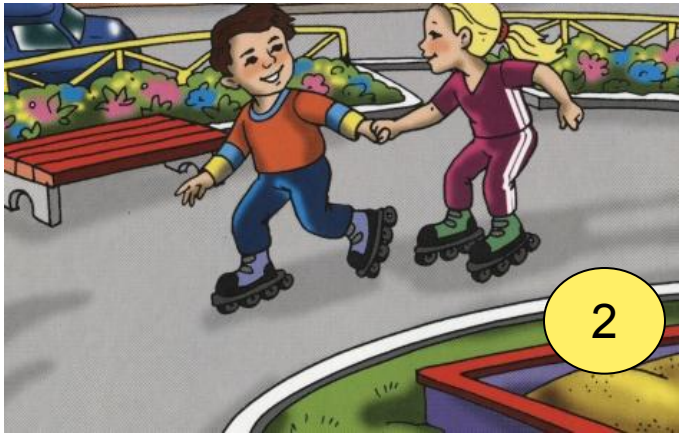

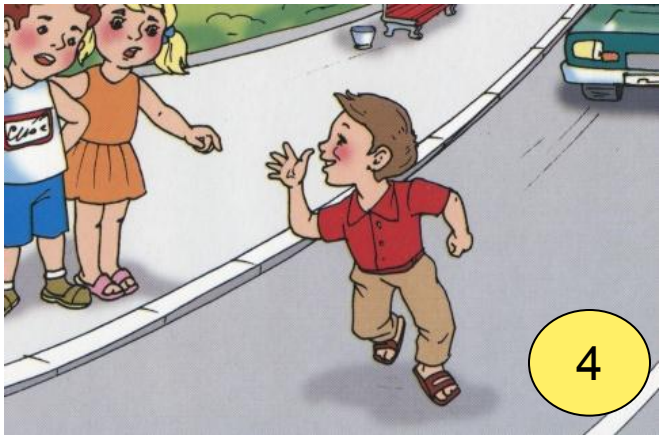

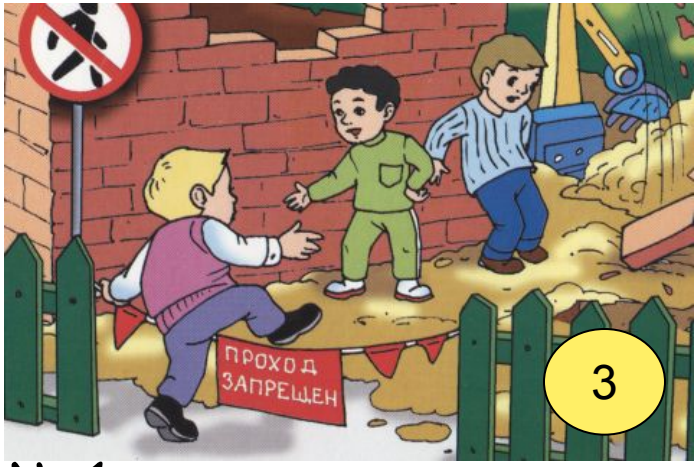

Кто из ребят выбрал безопасное место для игр? (может быть несколько вариантов ответа)

- 1 – на картинке № 1
- 2 – на картинке № 2
- 3 – на картинке № 3
- 4 – на картинке № 4

14.

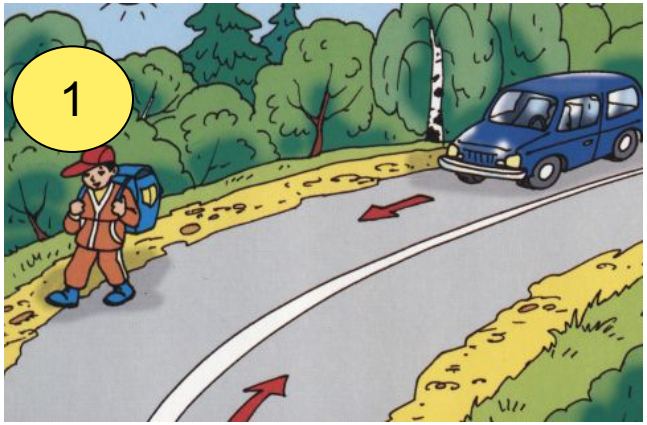

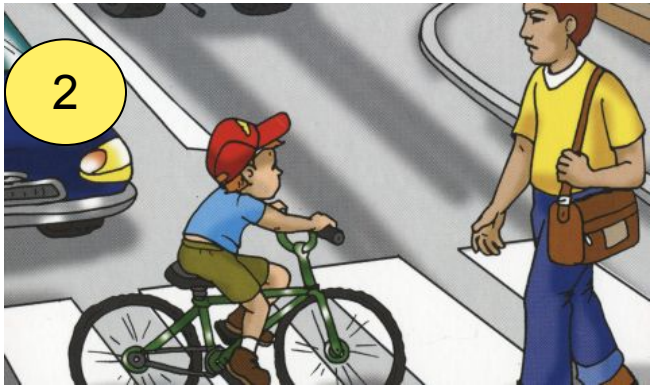

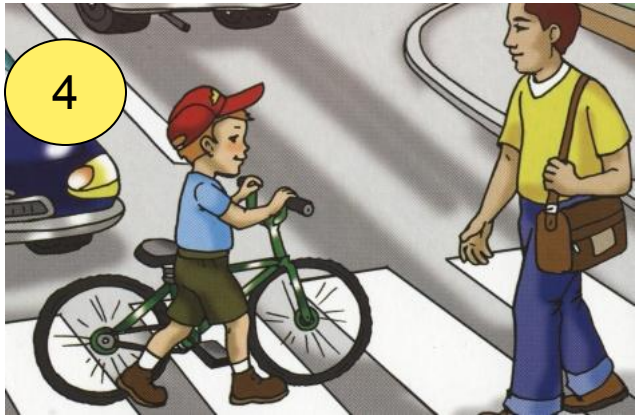

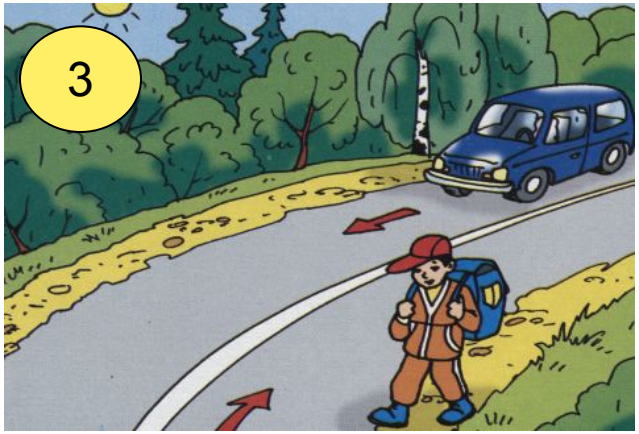

На каком из рисунков ребенок не нарушает ПДД? (может быть несколько вариантов ответа)

- 1 – на рисунке № 1
- 2- на рисунке № 2
- 3 – на рисунке № 3
- 4 – на рисунке № 4

15. Какой дорожный знак устанавливается вначале дороги с односторонним движением?

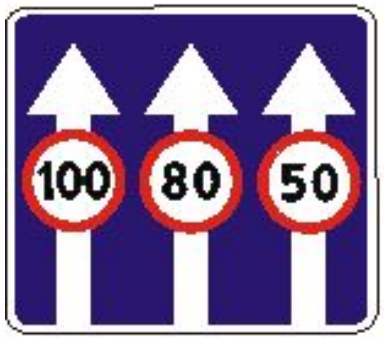

1

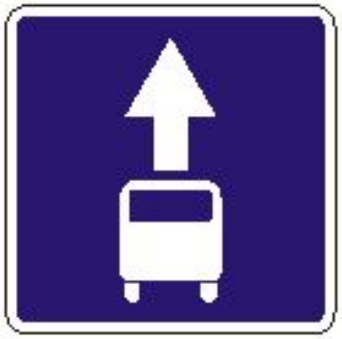

2

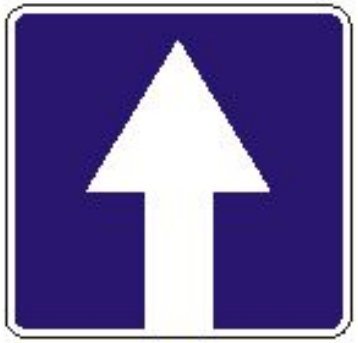

3

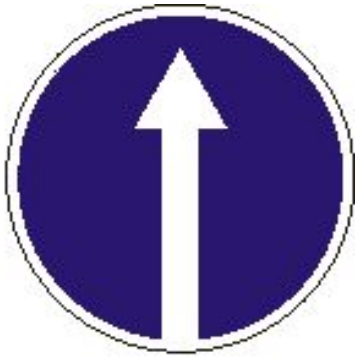

4

- 1- дорожный знак № 3
- 2 – дорожный знак № 4
- 3 – дорожный знак № 2
- 4 – дорожные знаки №№ 3,4

16. Какой дорожный знак разрешает движение пешеходам?

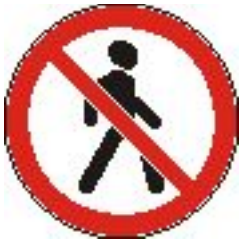

1

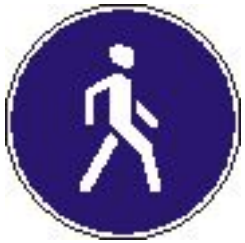

2

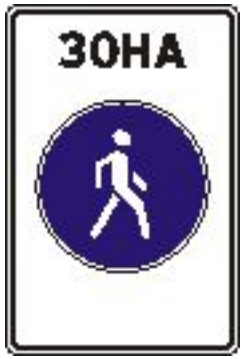

3

- 1 – дорожные знаки № 1, 3
- 2 – дорожные знаки № 2, 3
- 3 –дорожные знаки №№ 1,2

17.

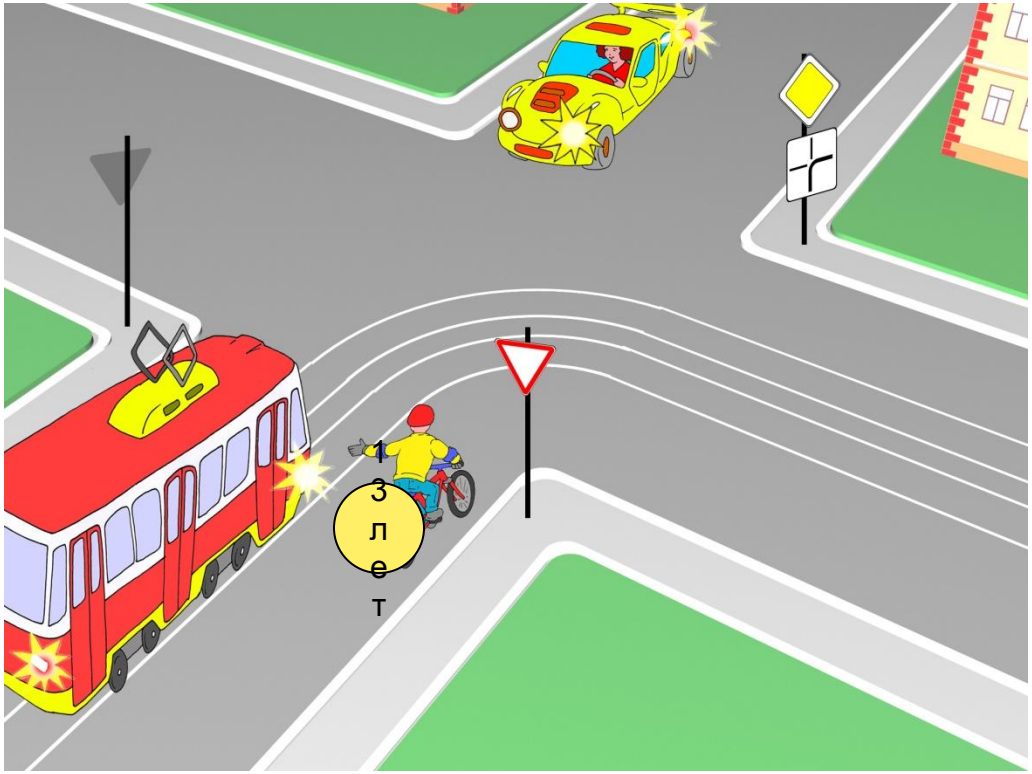

Велосипедист не может продолжить движение, потому что?

1 – для него действует знак «Уступи дорогу»
2 – он поворачивает налево
3 – ему 13 лет

18.

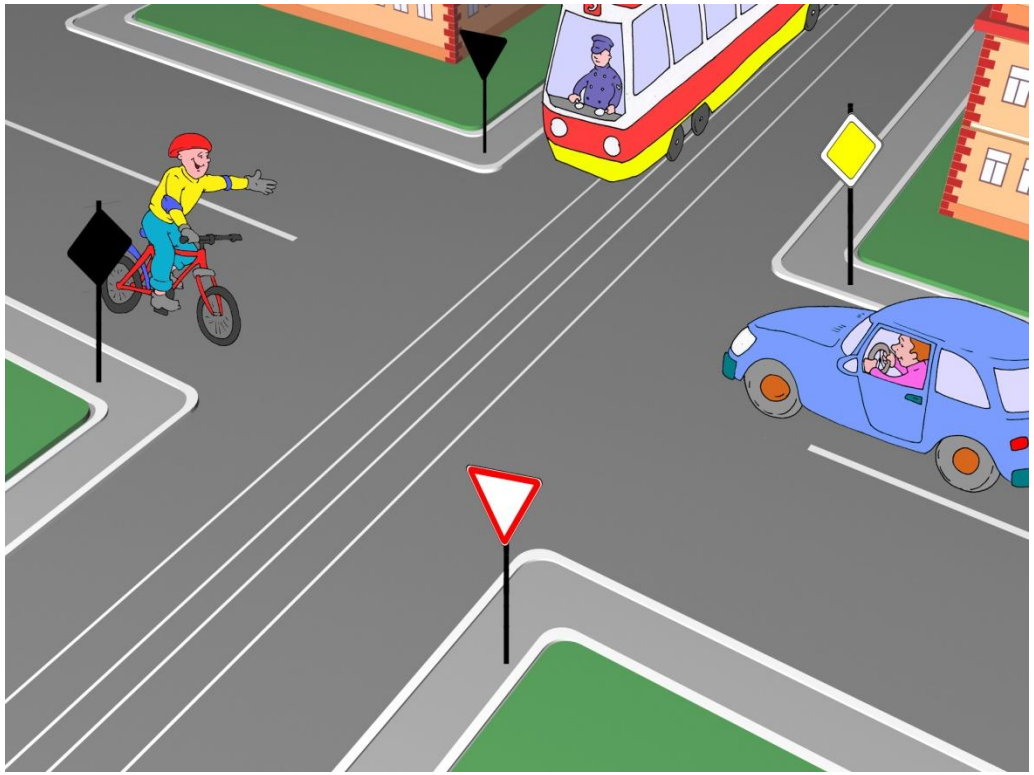

Может ли велосипедист повернуть налево?

1 – да
2 – нет

19.

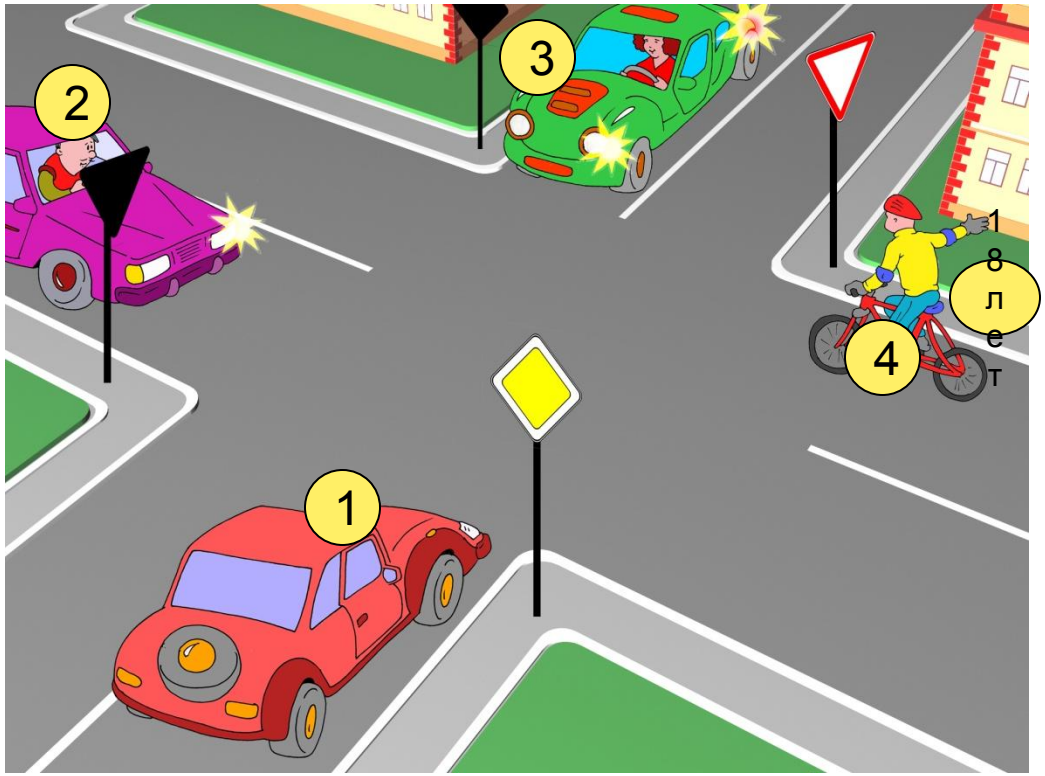

Определите очередность проезда перекрестка

1 – 1, 2, 3, 4
2 – 1, 3, 4, 2
3 – 3, 1, 4, 2

20.

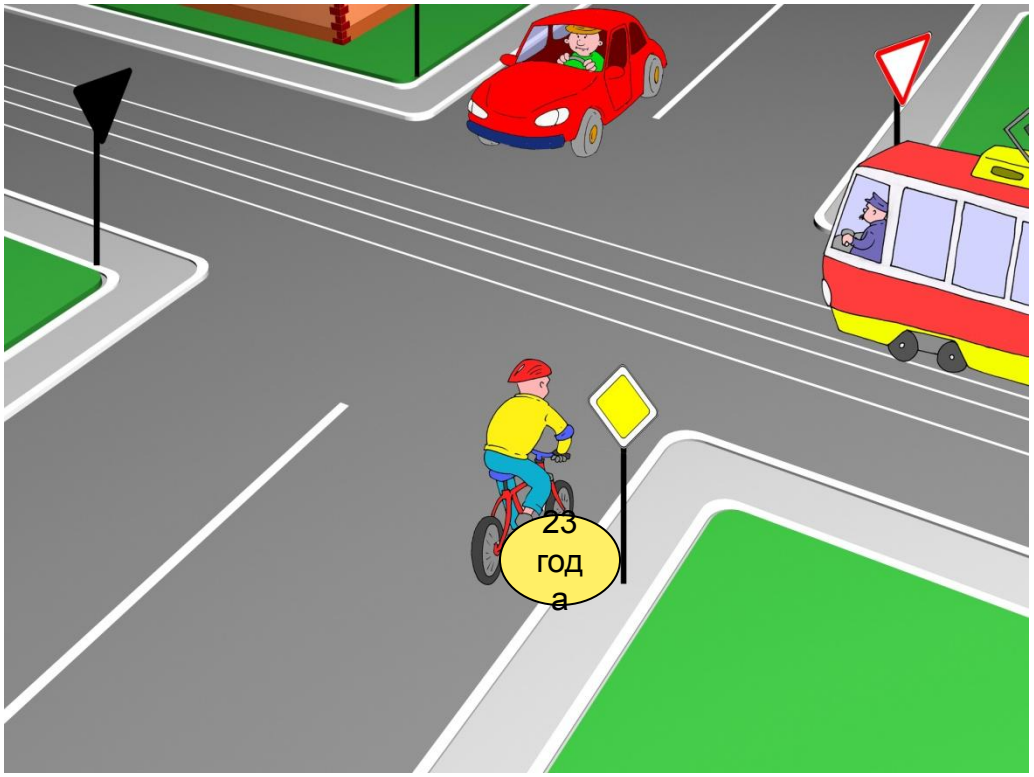

Может ли велосипедист проехать в прямом направлении?

1 – да
2 – нет

21.

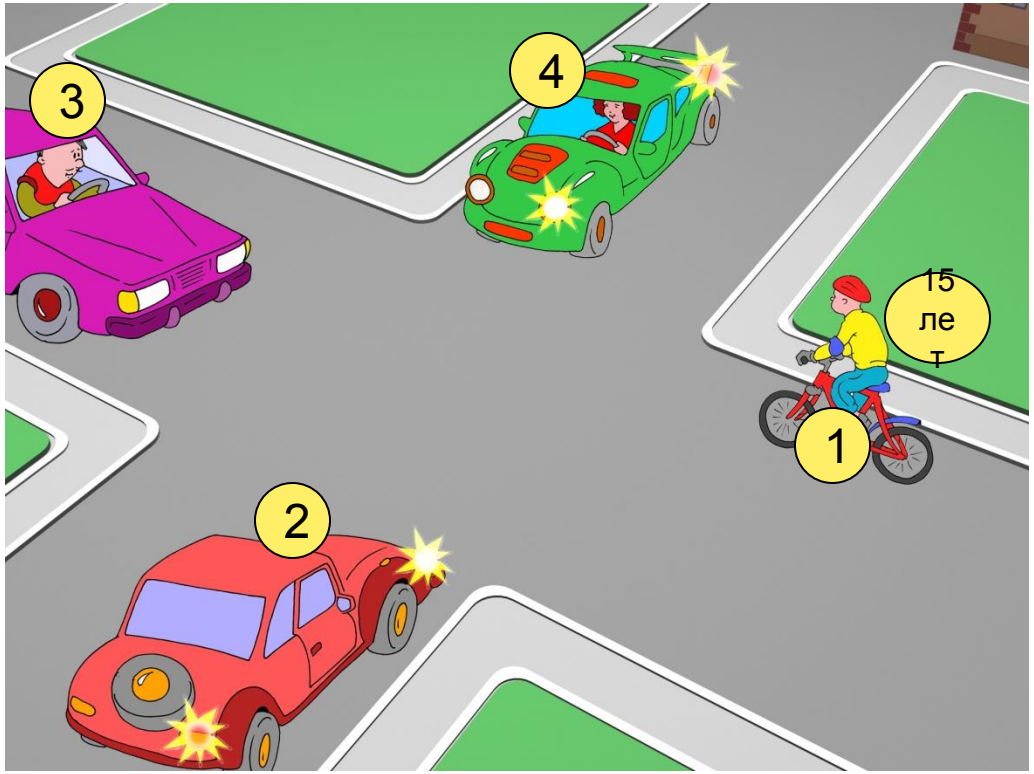

Определите очередность проезда перекрестка.

- 1 – 1, 2, 3, 4
- 2 – 3, 2, 4, 1
- 3 – 2, 3, 4, 1

22.

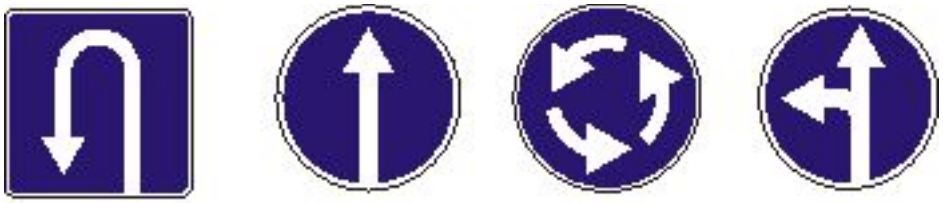

Какие дорожные знаки запрещают велосипедисту поворот налево? (велосипедисту 17 лет)

1 2 3 4

- 1 – знаки № 1, 2, 3, 4
- 2 – знаки № 1, 2, 3
- 3 – знаки № 1, 3, 4