Сложение и вычитание дробей с одинаковыми знаменателями

Учитель математики
МОУ СОШ № 19
г. Мичуринска
А. В. Панченко

Цель урока:

Научиться складывать и вычитать дроби с одинаковыми знаменателями

$$\frac{3}{5} \quad \frac{5}{3} \quad \frac{1}{2} \quad \frac{2}{5}$$

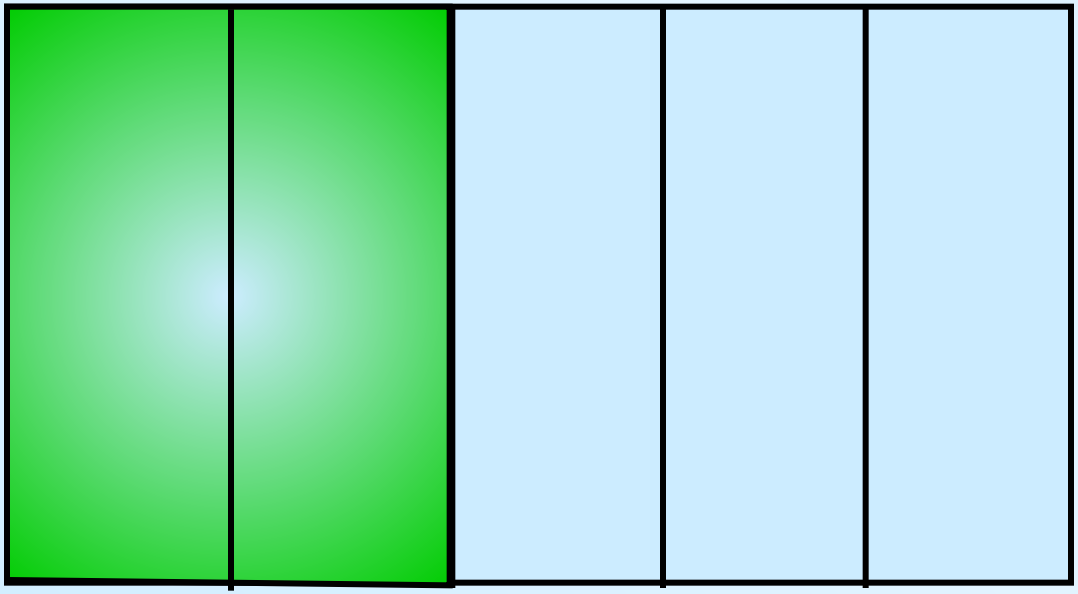

Какая часть фигуры закрашена?

$$\frac{2}{3} \qquad \frac{1}{3} \qquad \frac{2}{1} \qquad \frac{3}{4}$$

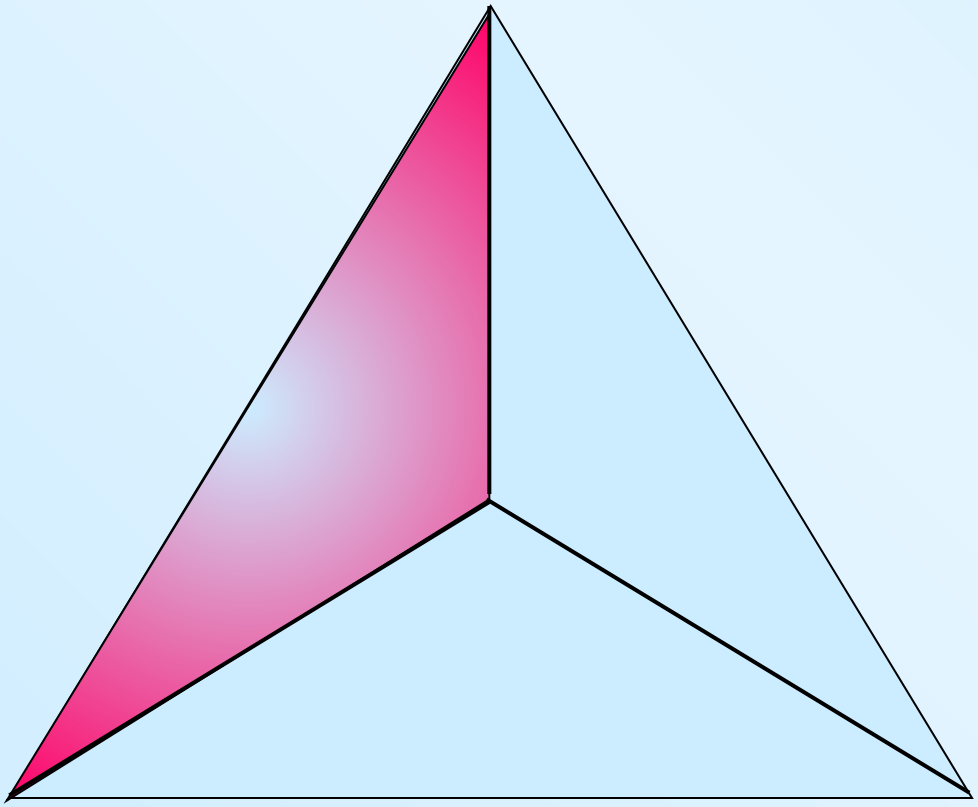

Какая часть фигуры закрашена?

$$\frac{4}{10} \quad \frac{4}{6} \quad \frac{6}{10} \quad \frac{10}{4}$$

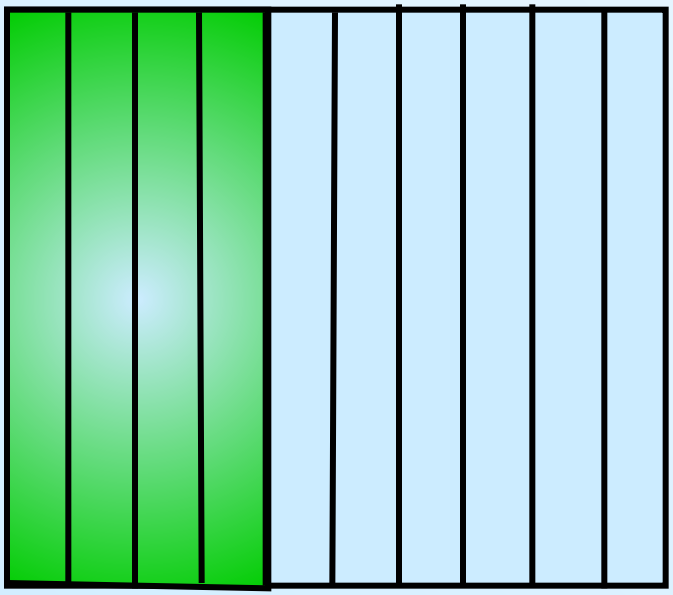

Какая часть фигуры закрашена?

$$\frac{1}{5} \qquad \frac{5}{4} \qquad \frac{5}{5} \qquad \frac{3}{5}$$

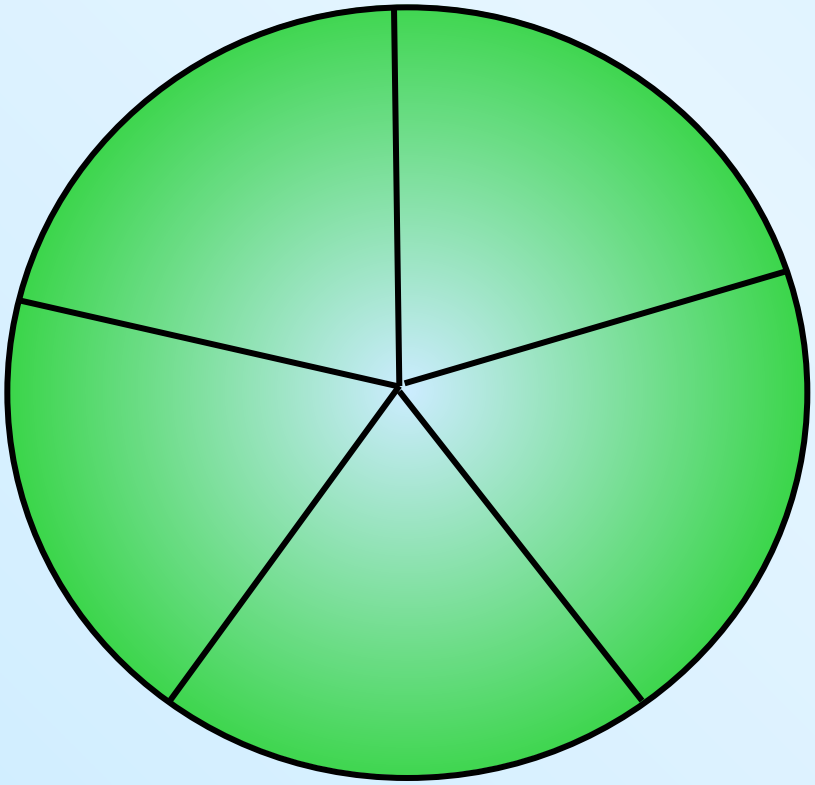

Какая часть фигуры закрашена?

$$\frac{3}{7} \quad \frac{7}{3} \quad \frac{7}{7} \quad \frac{7}{10}$$

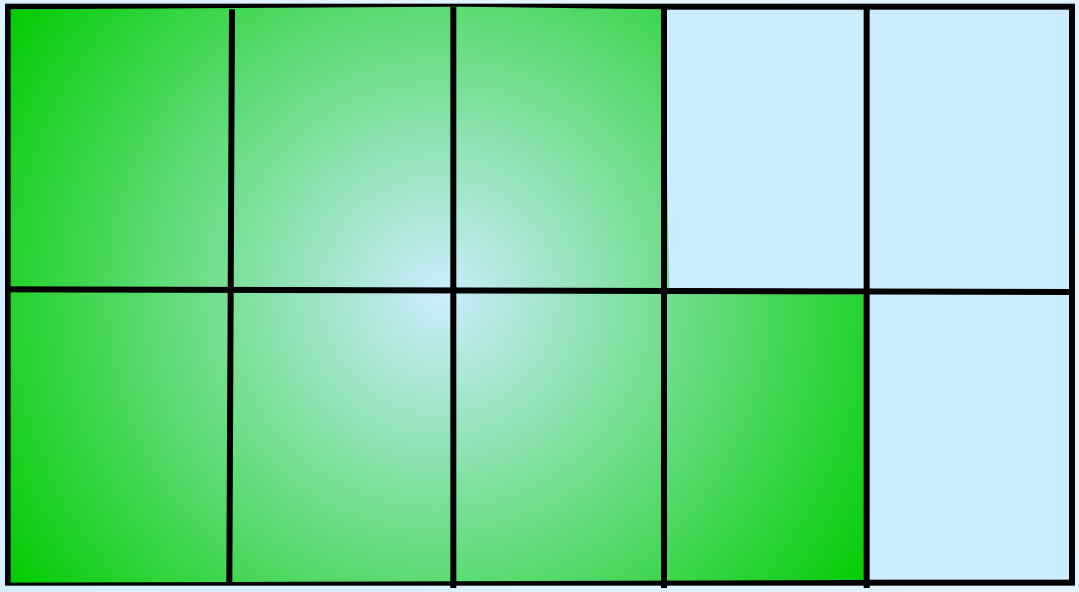

Какая часть фигуры закрашена?

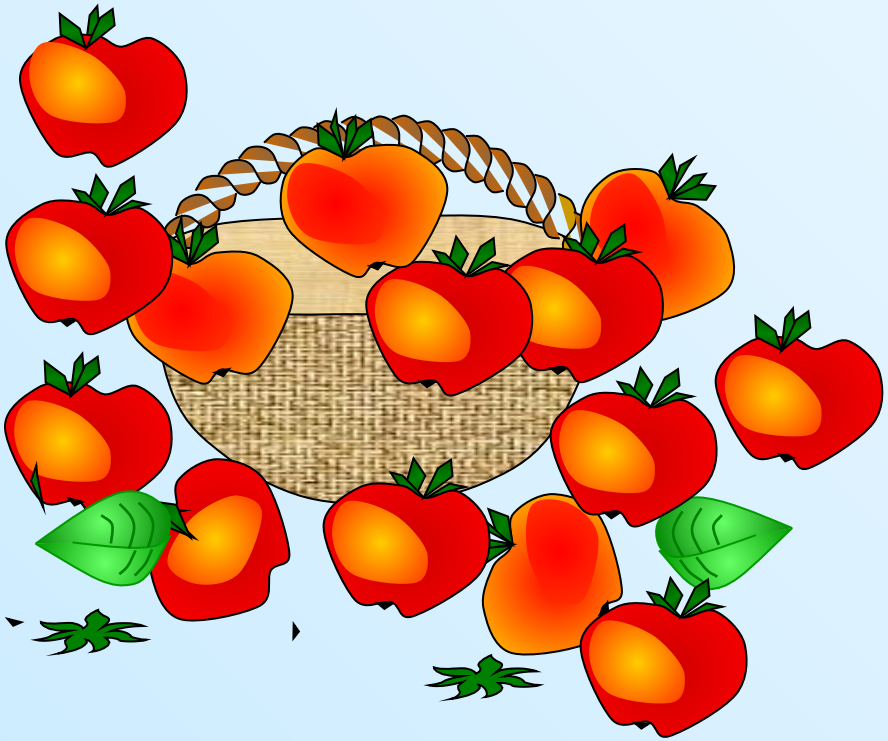

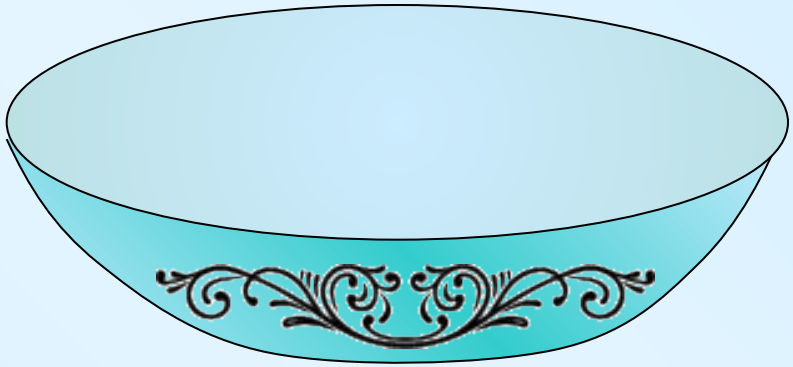

В корзине было14 яблок. Часть яблок положили на тарелку.
Какая часть всех яблок оказалась на тарелке?
Запишите выполненное действие.

- При сложении дробей с одинаковыми знаменателями числители складывают, а знаменатель оставляют прежним.

- При вычитании дробей с одинаковыми знаменателями из числителя уменьшаемого вычитают числитель вычитаемого, а знаменатель оставляют прежним.

Выполните действия:

$$\frac{2}{5}+\frac{1}{5}$$

$$\frac{8}{10}-\frac{5}{10}$$

$$\frac{9}{11}-\frac{7}{11}$$

$$\frac{3}{5}+\frac{2}{5}$$

$$\frac{87}{100}-\frac{20}{100}$$

$$\frac{6}{7}+\frac{5}{7}$$

Сложение дробей с помощью координатного луча.

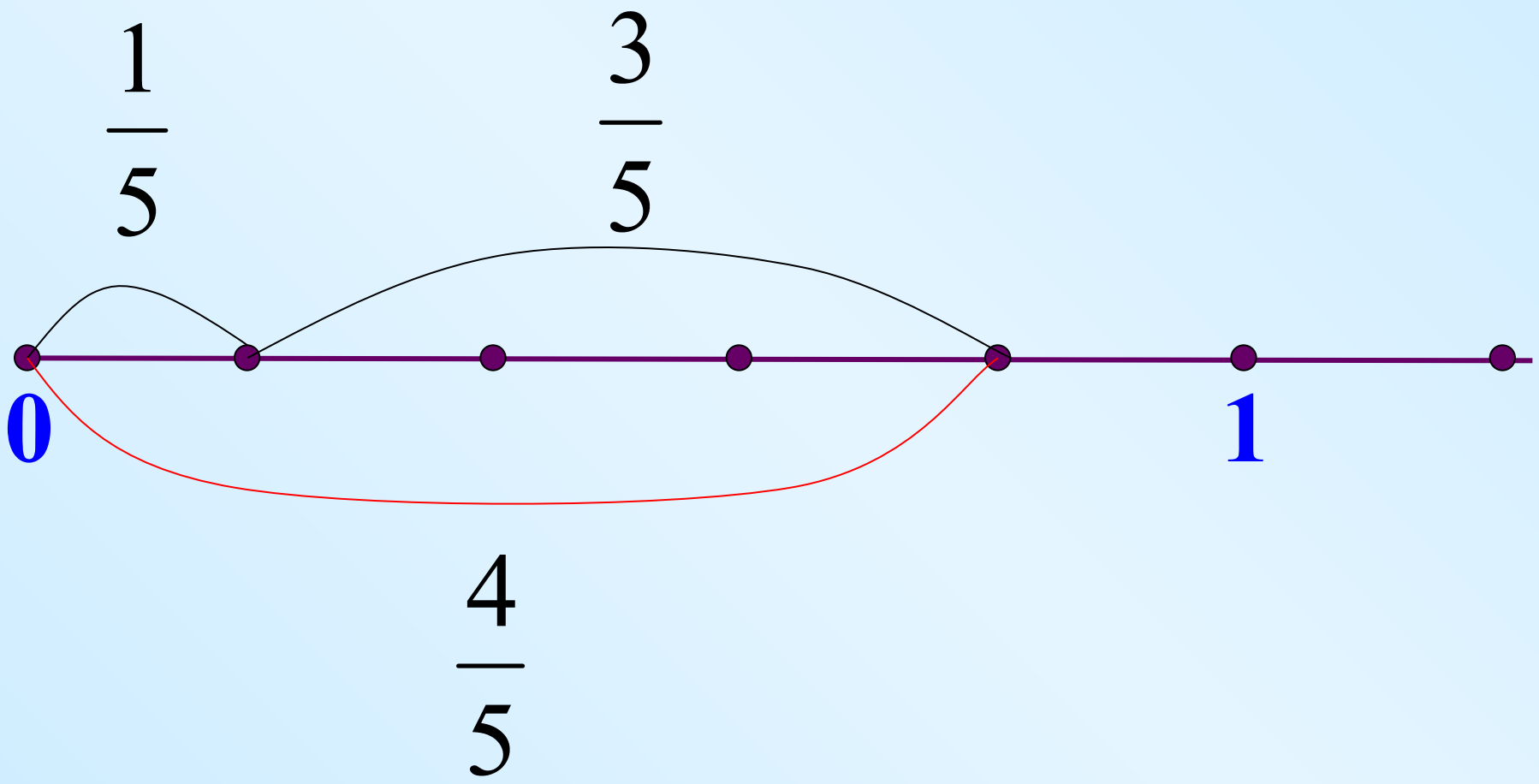

Как разрезать головку сыра на 8 равных долей, сделав только три разреза?

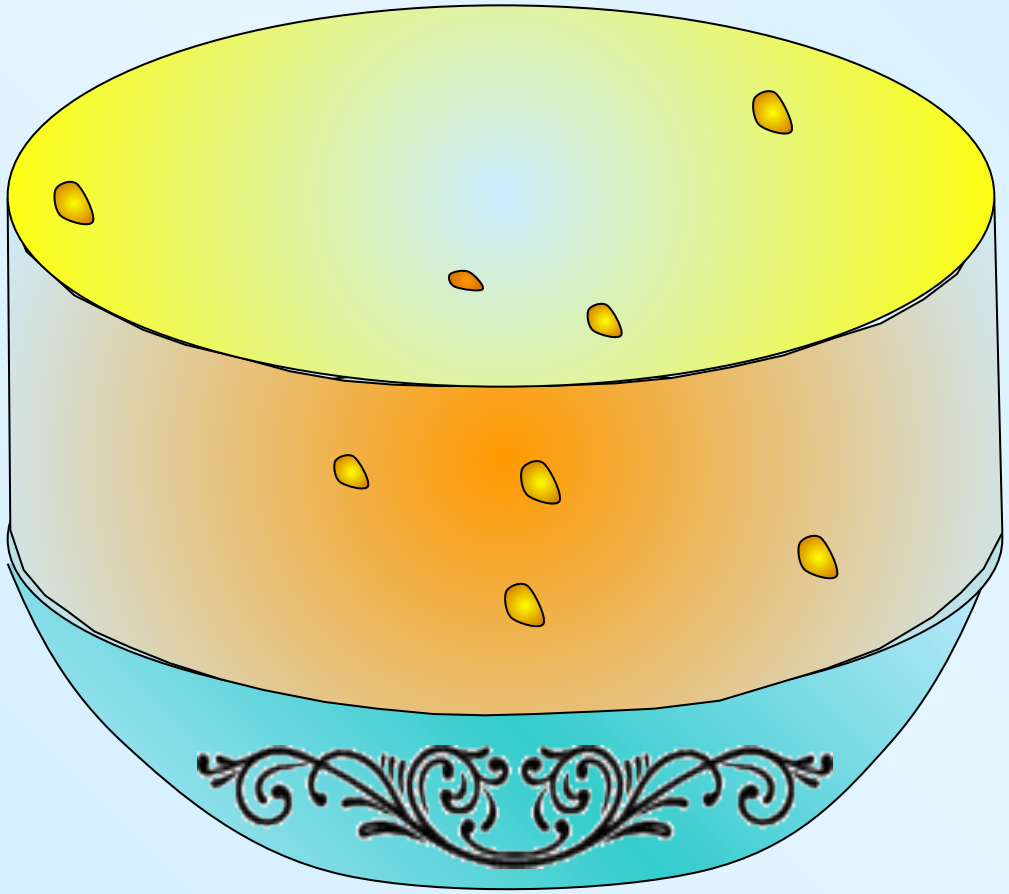

Решение

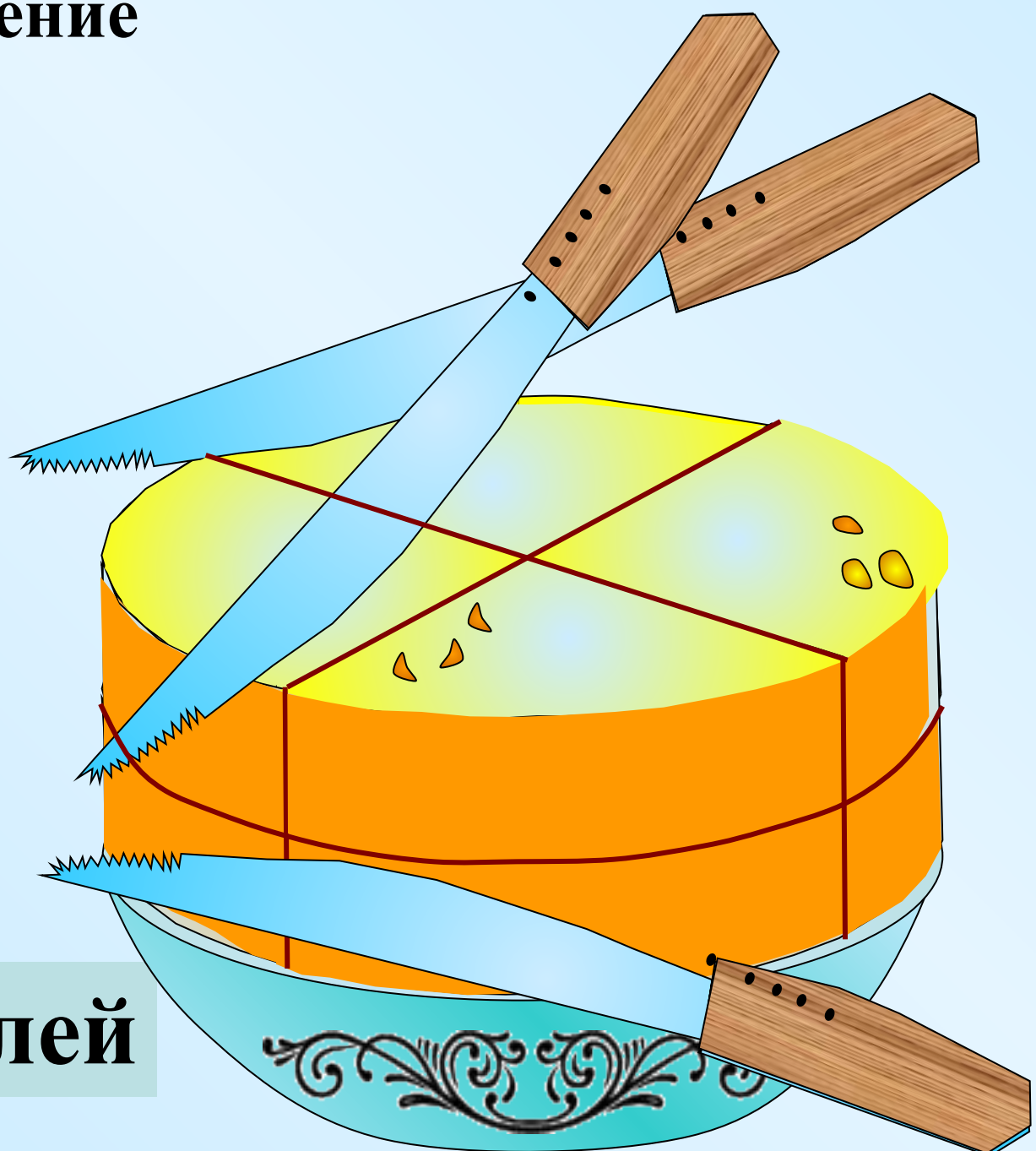

8 долей

Спасибо

за

урок