Признаки параллелограмма

Урок геометрии в 8 классе

Является ли четырёхугольник параллелограммом?

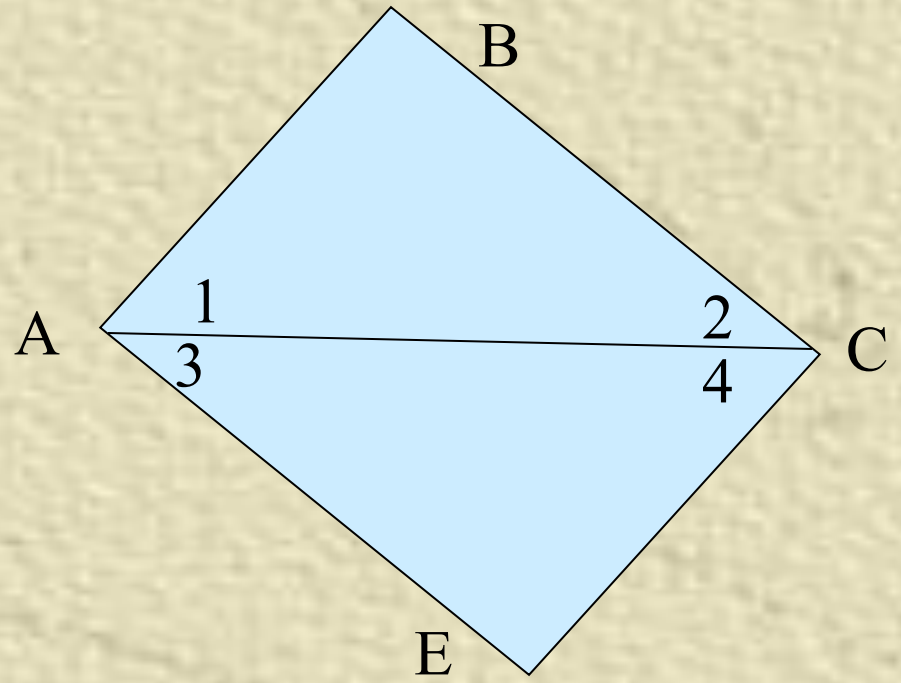

Дано: <1 = <4

<3 = <2

Является ли четырёхугольник параллелограммом?

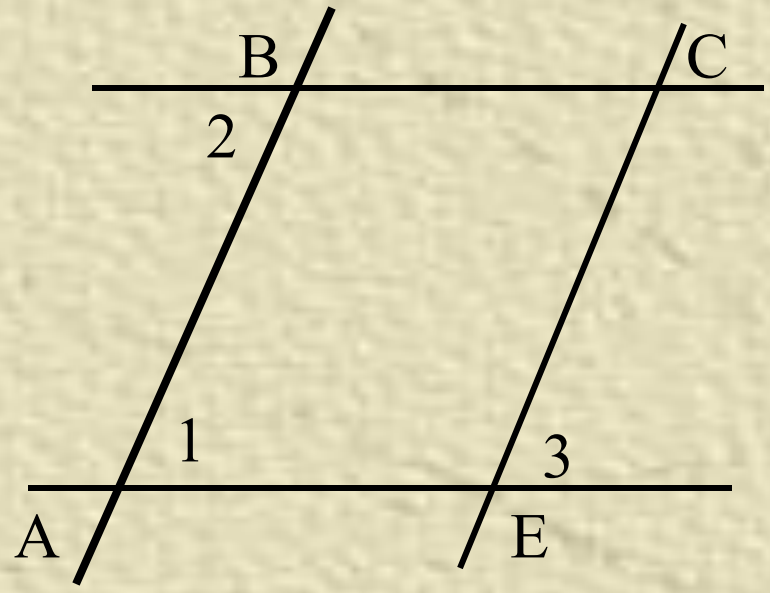

Дано: <1 = <2 = <3

Является ли четырёхугольник параллелограммом?

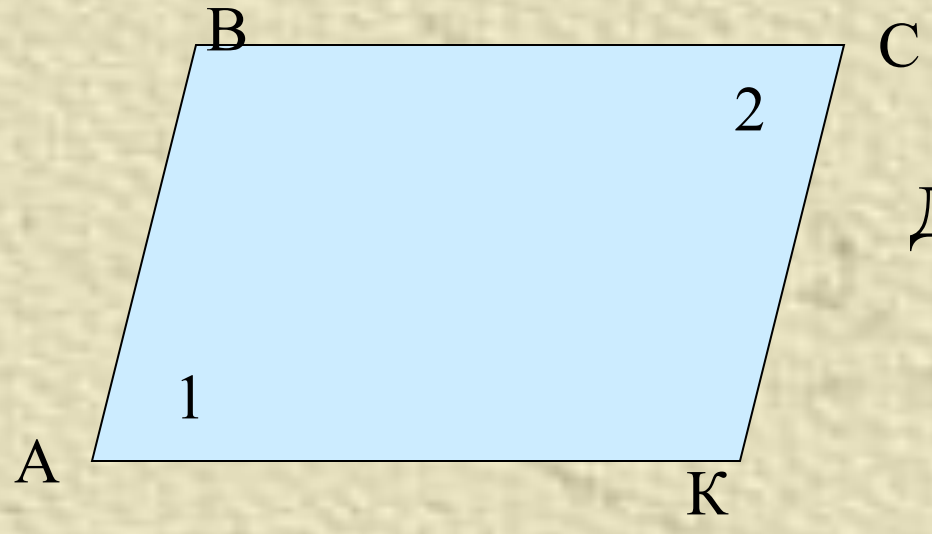

Дано: AB||CK, <1 = <2

Является ли четырёхугольник параллелограммом?

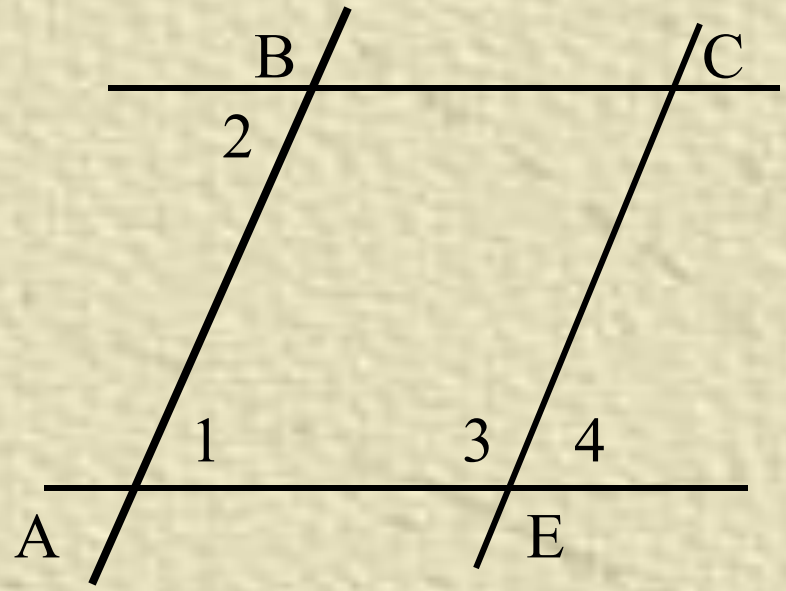

Дано: <1 = 70^0, <3 = 110^0

<2+<3 = 180^0

Доказать, что сумма двух углов параллелограмма, прилежащих к одной стороне, равна 180^0

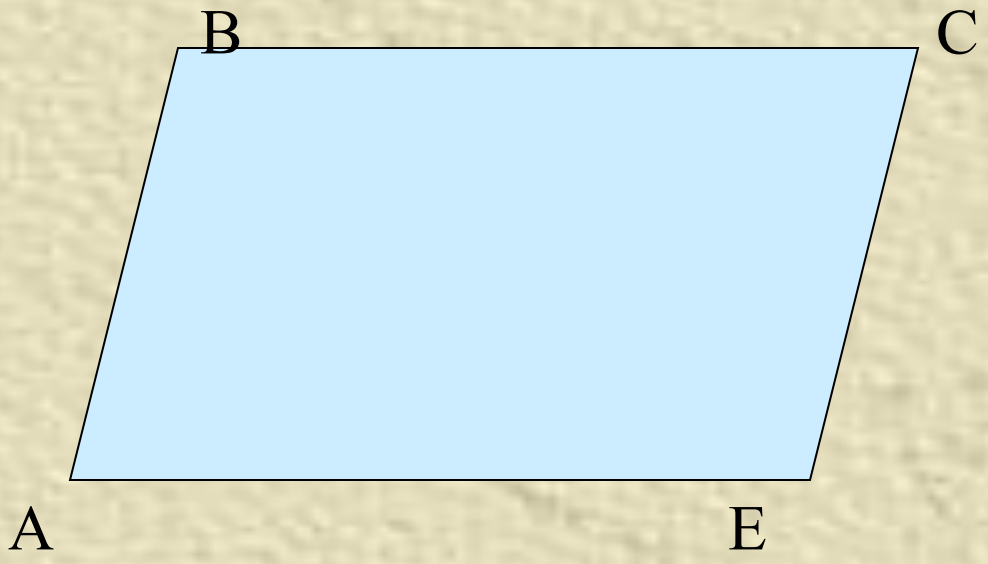

Задача:

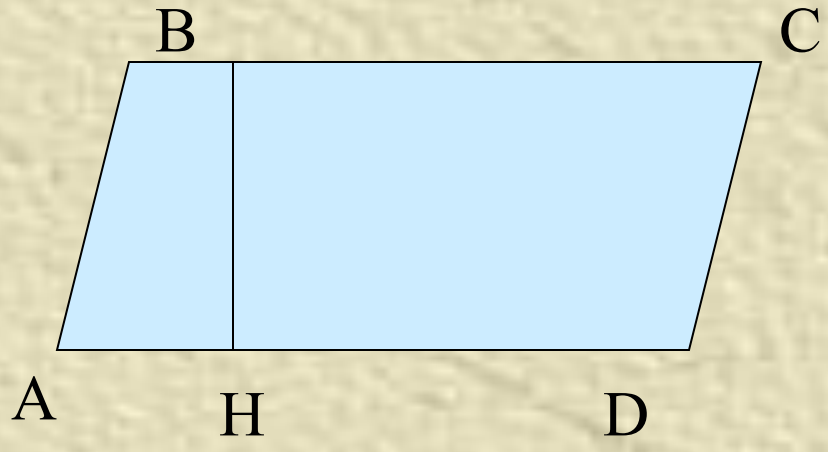

Дано: P = 50 см

<C = 30^0

BH – высота

BH = 6,5 см

Найти: AB, BC

1 признак параллелограмма

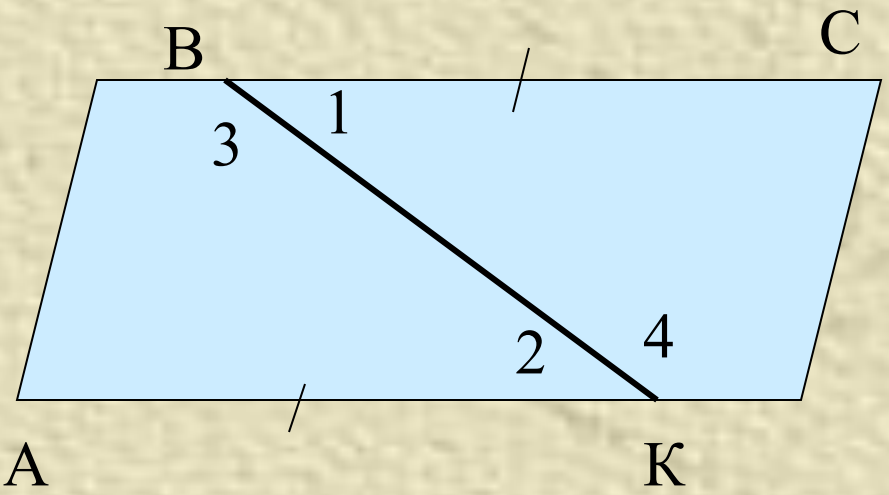

Дано: АК = ВС

АК || ВС

Доказать: АВСК- параллелограмм

2 признак параллелограмма

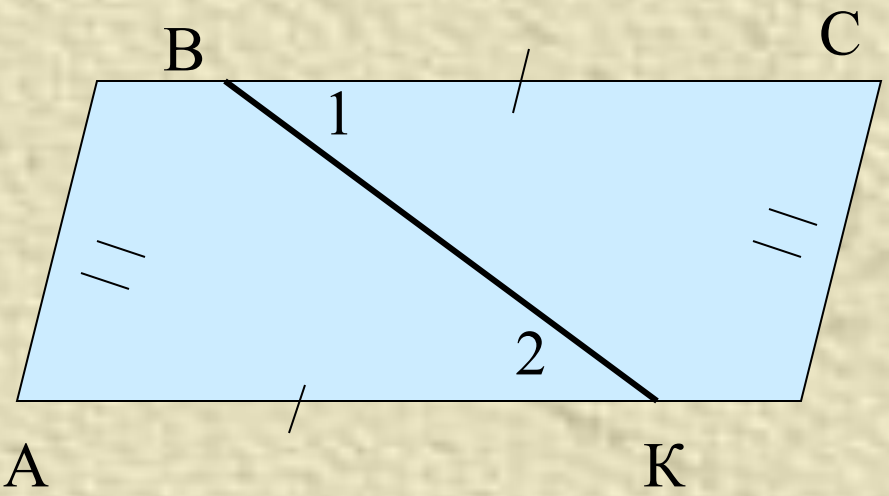

Дано: АК = ВС

АВ =КС

Доказать: АВСК- параллелограмм

3 признак параллелограмма

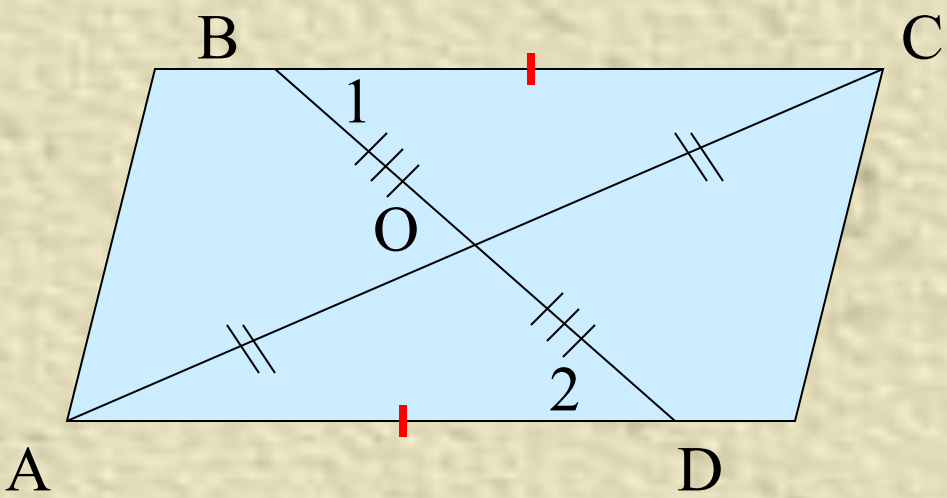

Дано: AO = OC

BO=OD

Доказать: ABCD - параллелограмм

Домашнее задание

Пункт № 43

Задача № 376 б) в)

Задача № 377