Глава «Четырехугольники»

Тема урока «Параллелограмм»

Геометрия 8 класс

Учебник Геометрия. 7-9 классы. Атанасян Л.С. и другие

Автор: Логинова Т.В.
МБОУ «Ильинская основная школа»
Городецкий район
Нижегородская область

2017

Разделите фигуры на несколько групп.

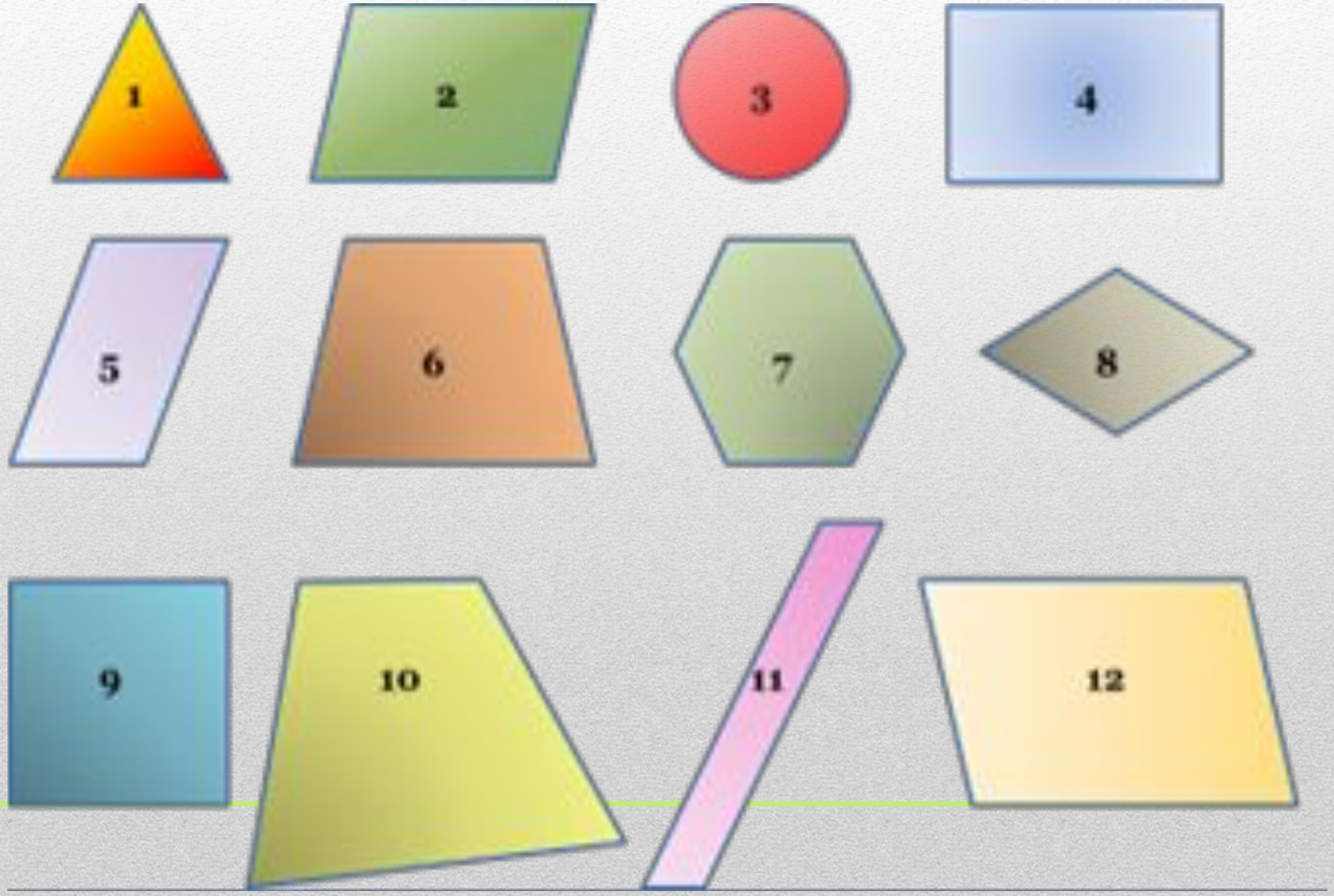

Найдите градусную меру углов.

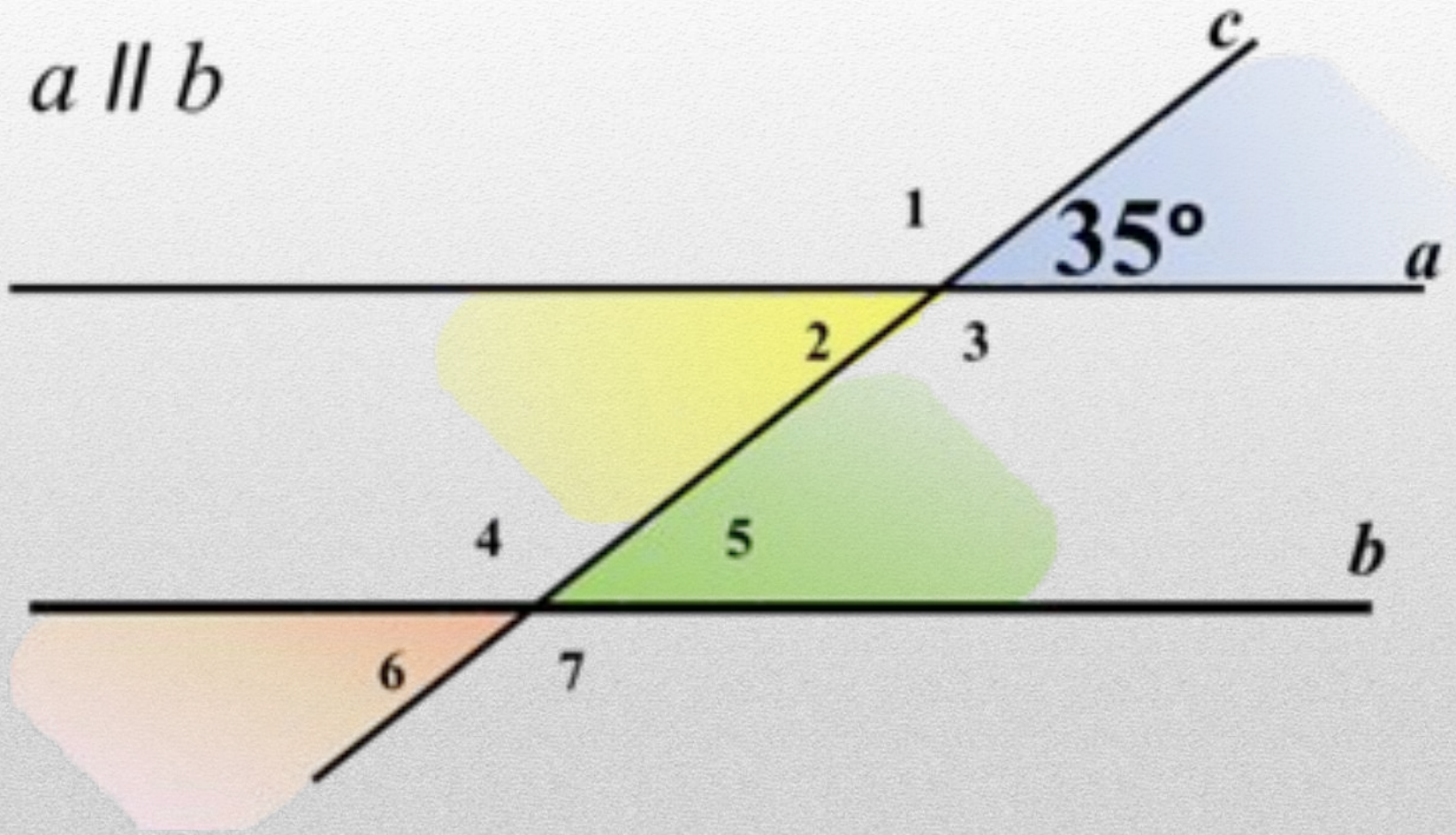

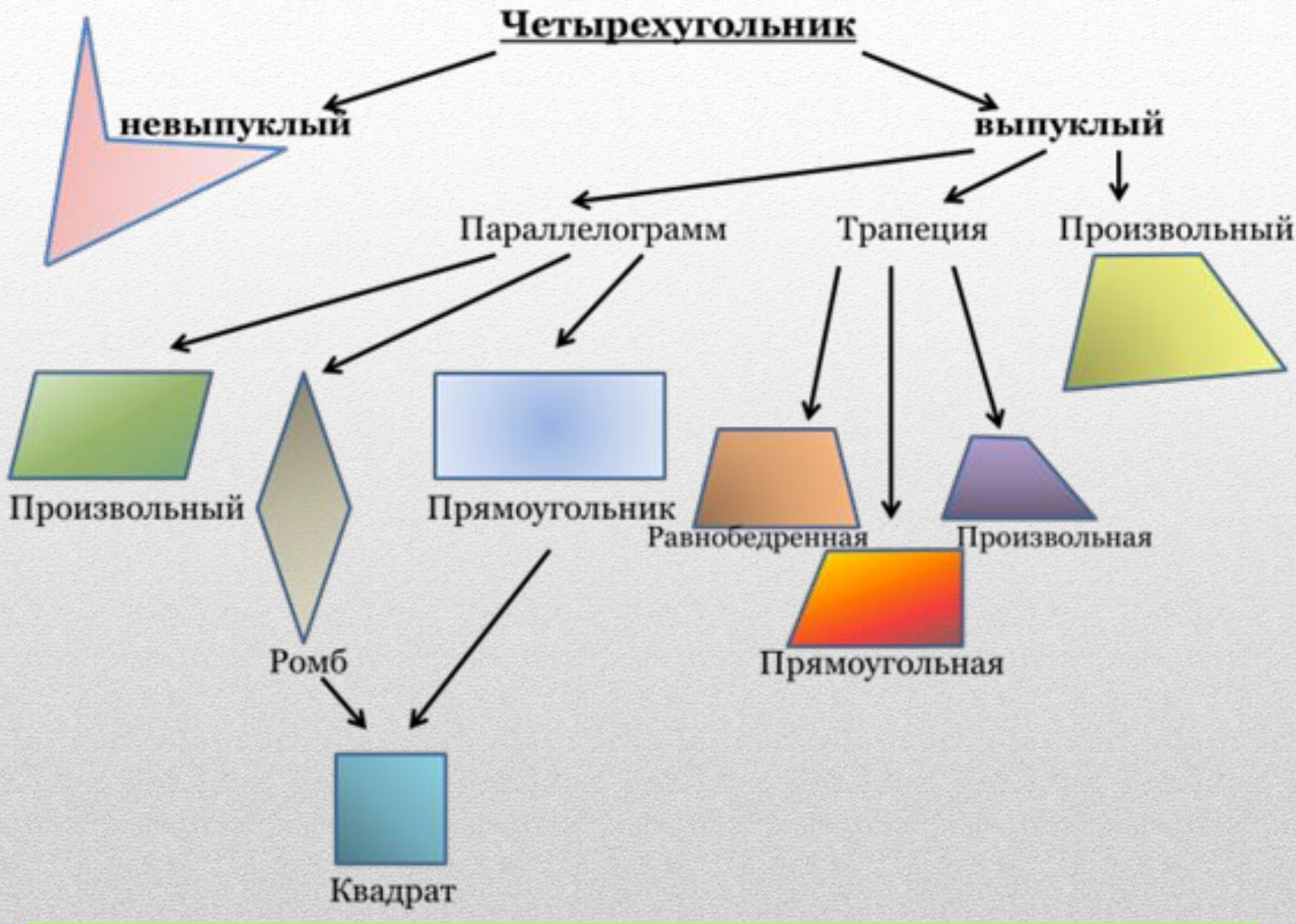

Выбрать определение параллелограмма.

1) **Параллелограмм – это многоугольник, у которого стороны параллельны.**

2) **Параллелограмм – это четырехугольник, у которого стороны параллельны.**

3) **Параллелограмм – это четырехугольник, у которого противоположные стороны попарно параллельны.**

4) **Параллелограмм – это когда стороны параллельны.**

Четырехугольник
невыпуклый
выпуклый
Параллелограмм
Трапеция
Произвольный
Произвольный
Ромб
Прямоугольник
Равнобедренная
Произвольная
Прямоугольная
Квадрат

№1.

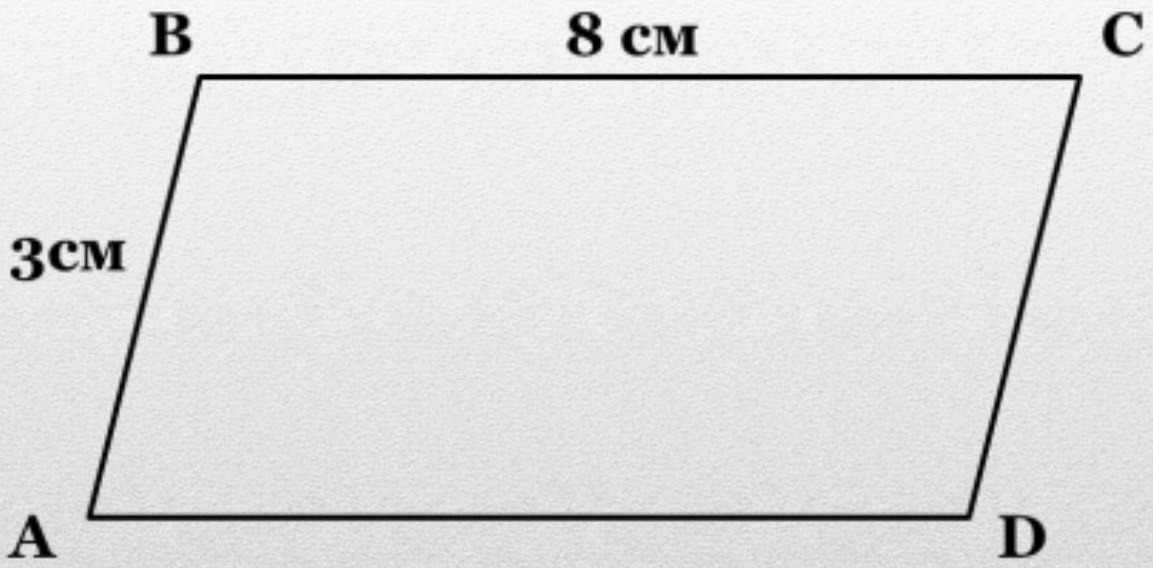

Найти Р

№2.

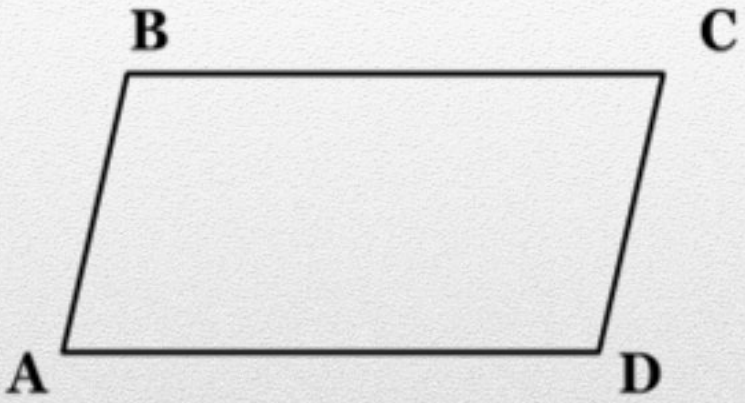

Дано:
ABCD – параллелограмм
P = 46 м
BC в 3 раза больше AB
Найти:
Стороны AB, BC, CD, AD.

Итоги урока

-Я сегодня узнал….

-Я сегодня научился…

-Мне на уроке понравилось…

-Мне не понравилось….

-Я не понял…..

-После этого урока я смогу...