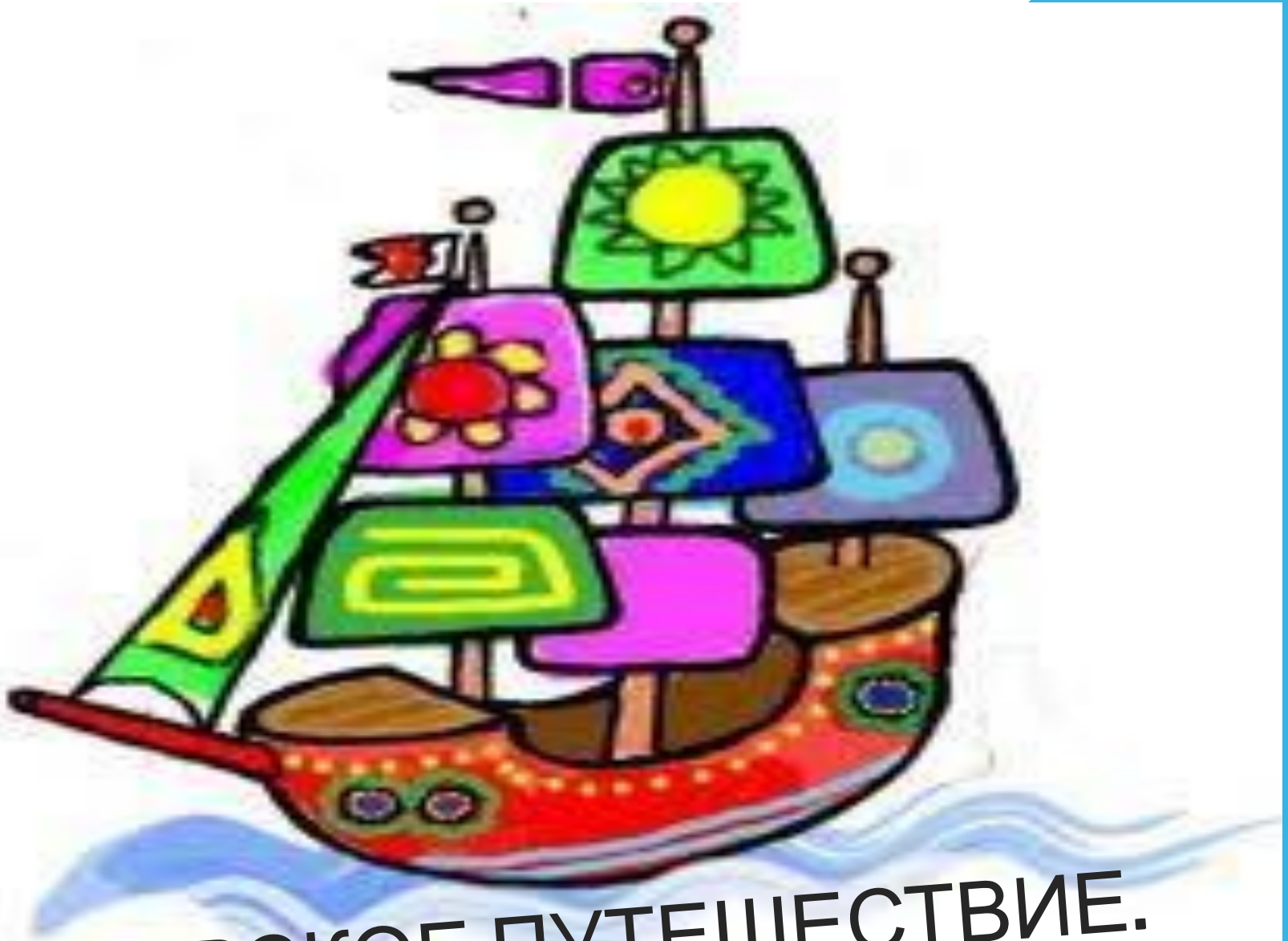

МОРСКОЕ ПУТЕШЕСТВИЕ.

ПОДНЯТЬ ПАРУСА!

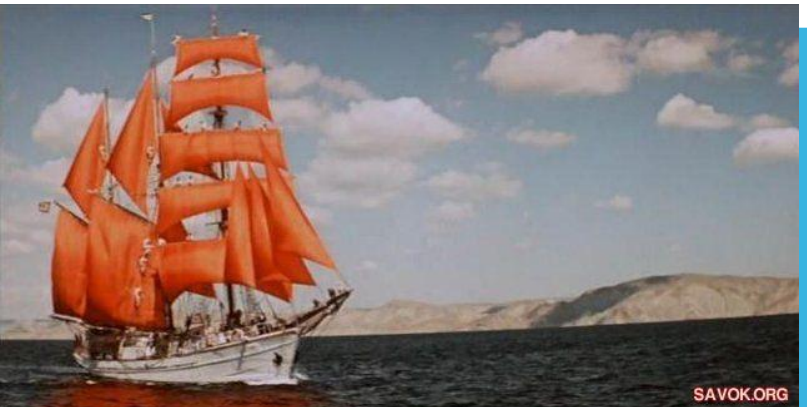

КУРС НАШЕЙ ЯХТЫ УЗНАЕТЕ, КАК ТОЛЬКО ПРОПУЩЕННЫЕ ЧИСЛА ВСТАВИТЕ!

42+…=45	**…+5=17**	**52+..=59**
К	ОСТРОВ У	РОБИНЗО НА

ЛОГИЧЕСКАЯ ЗАДАЧА

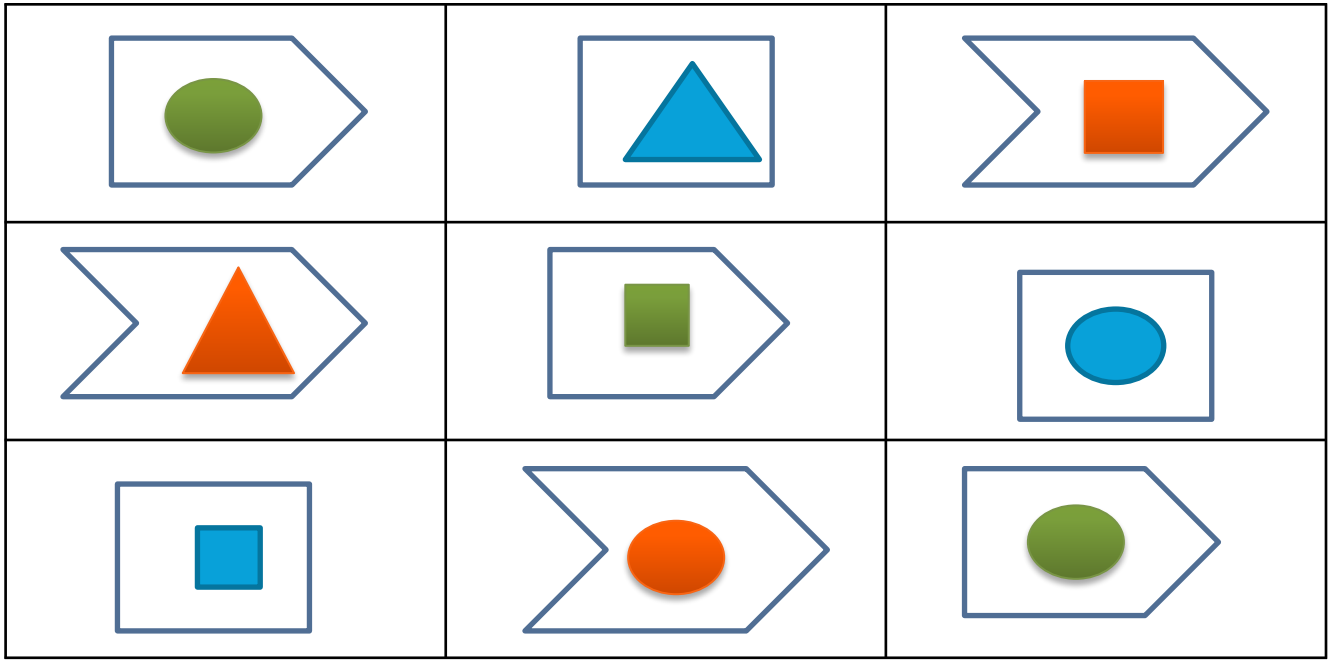

РАБОТА ПО СОСТАВЛЕНИЮ СХЕМЫ

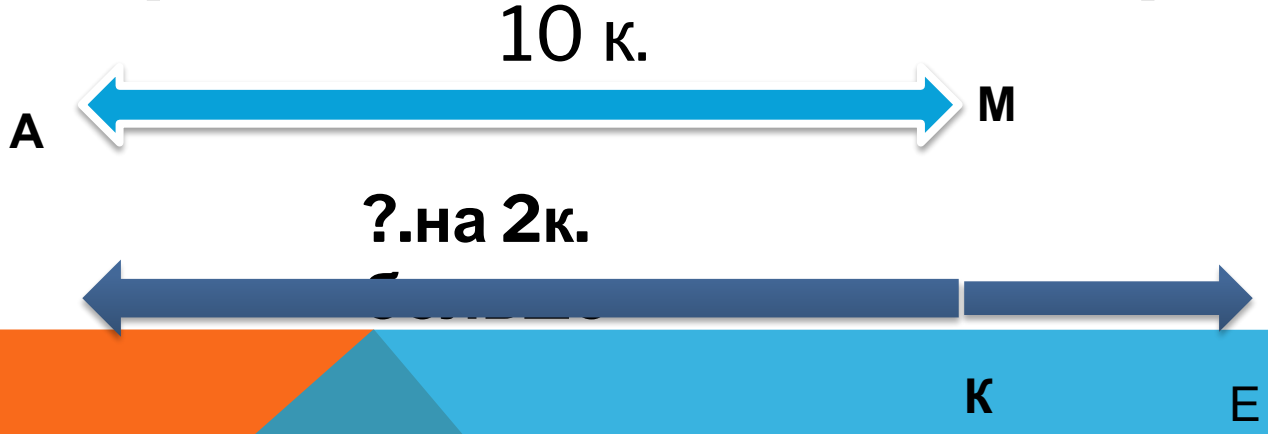

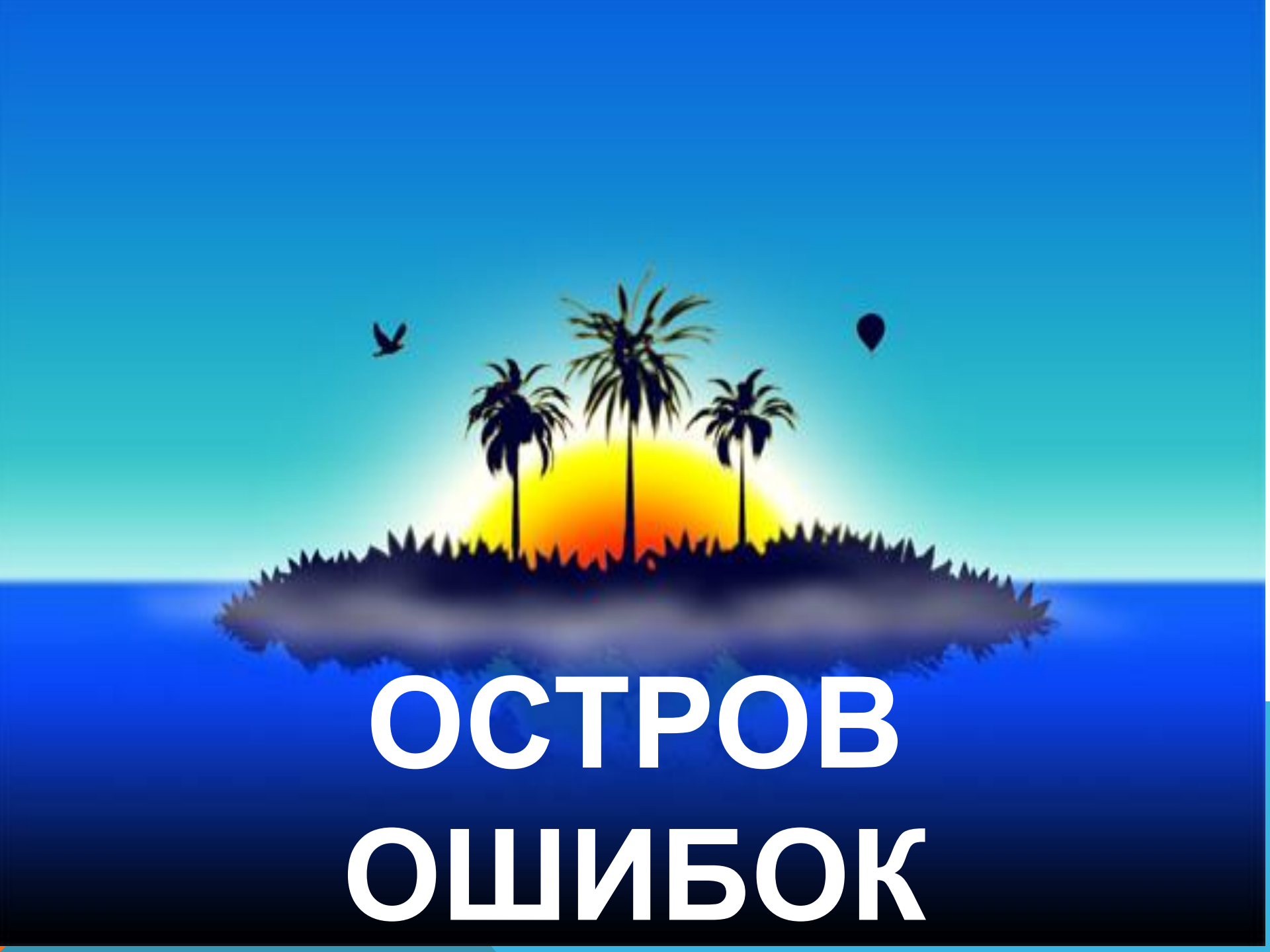

В одной коробке 10 карандашей, а в другой на 2 карандаша больше. Сколько карандашей в одной коробке?

ОСТРОВ ОШИБОК

ОСТРОВ ЧИСЛОВЫХ ВЫРАЖЕНИЙ.

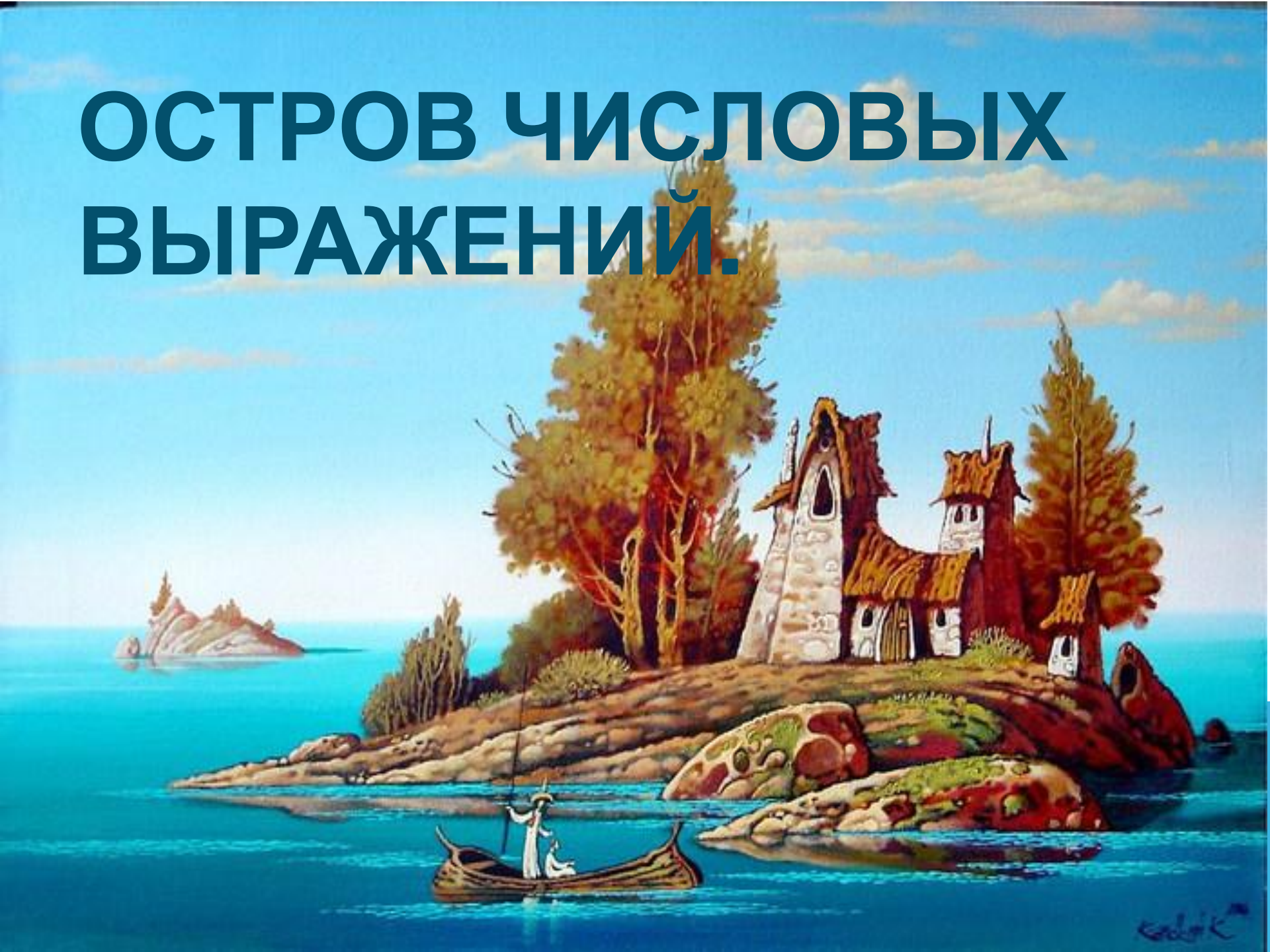

ЛОГИЧЕСКИЙ ПРОЛИВ

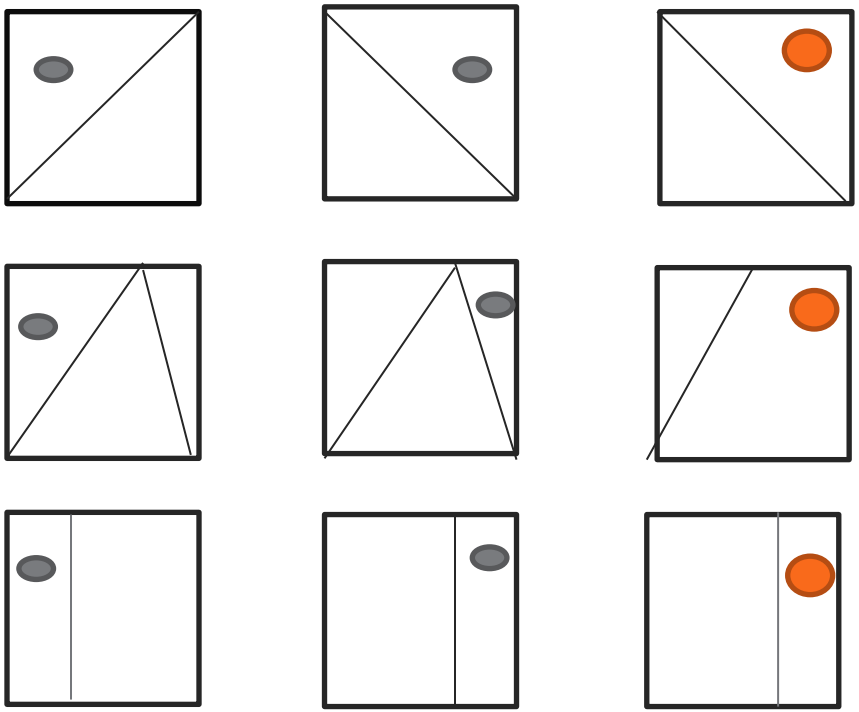

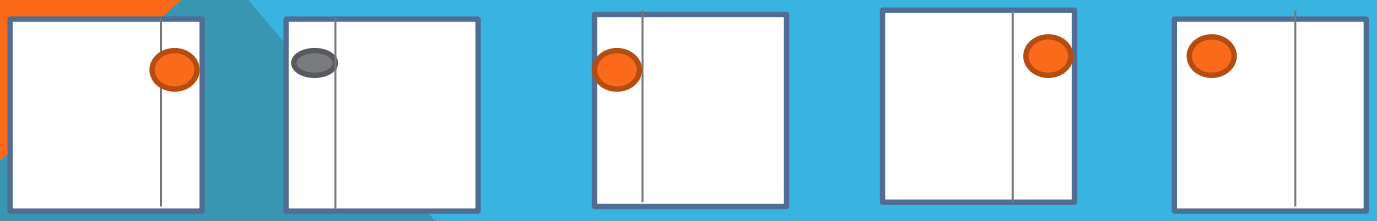

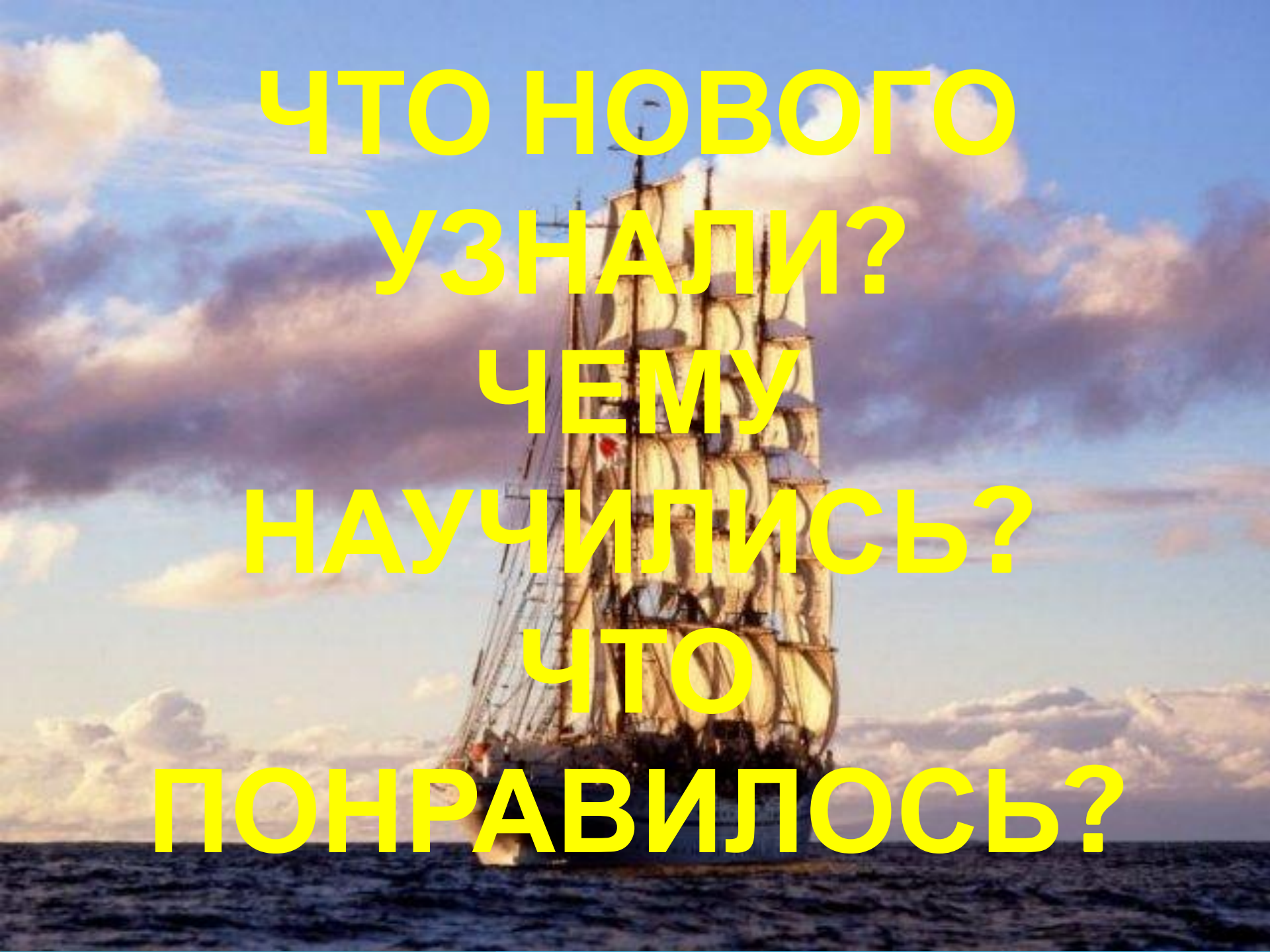
ЧТО НОВОГО
УЗНАЛИ?
ЧЕМУ
НАУЧИЛИСЬ?
ЧТО
ПОНРАВИЛОСЬ?