Решение задач по готовым чертежам

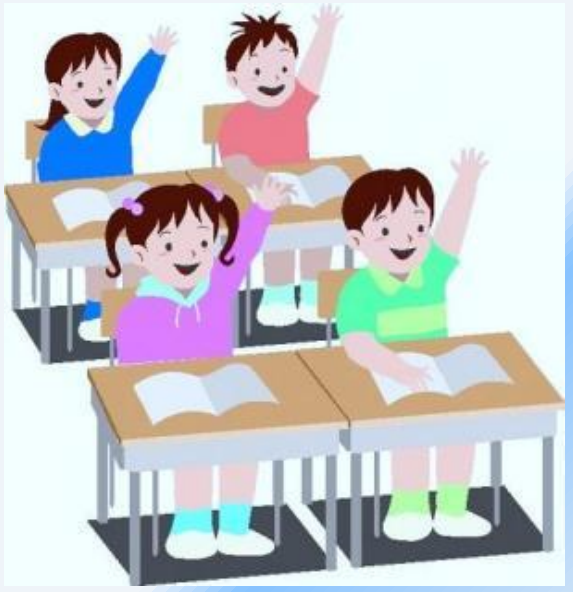

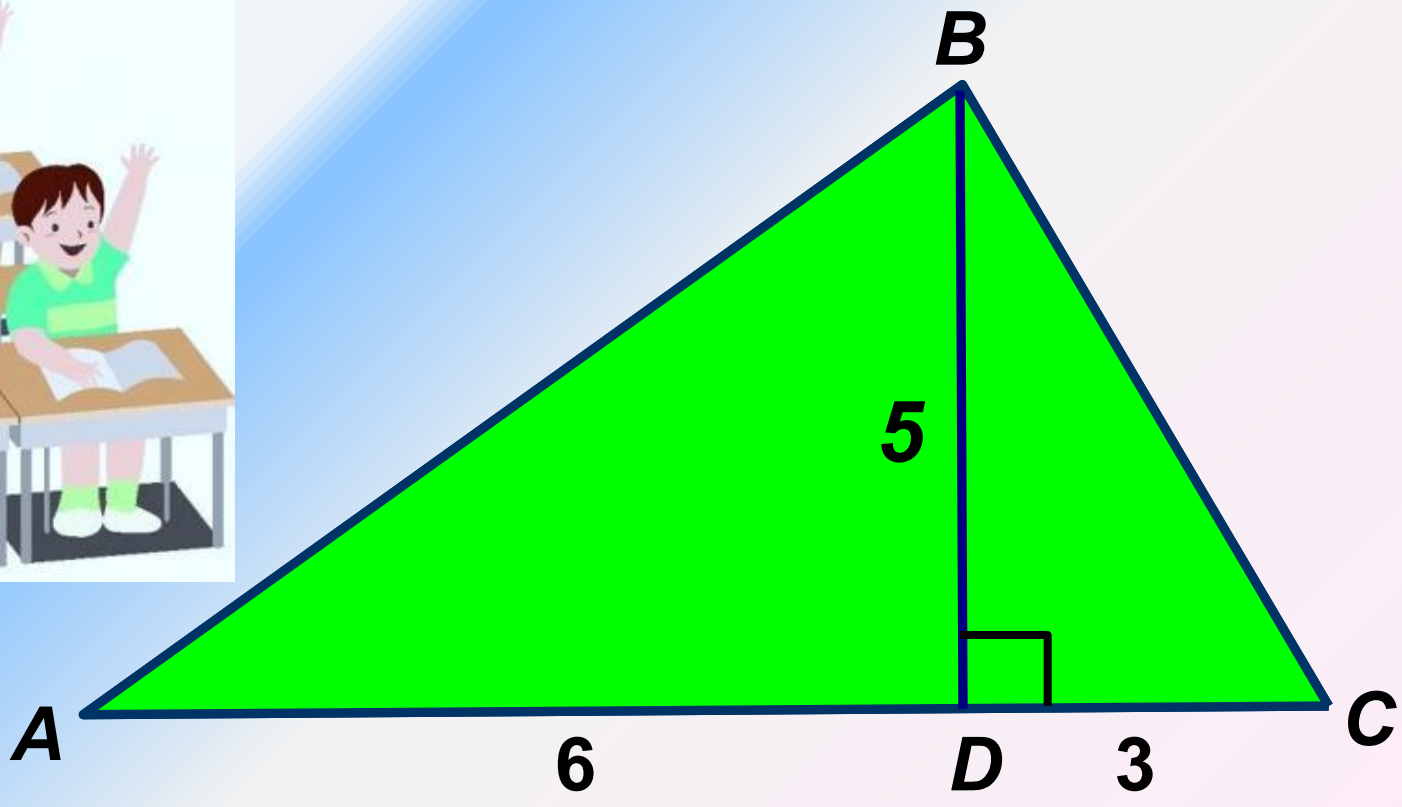

Найти: S_{ABC}

Решение задач по готовым чертежам

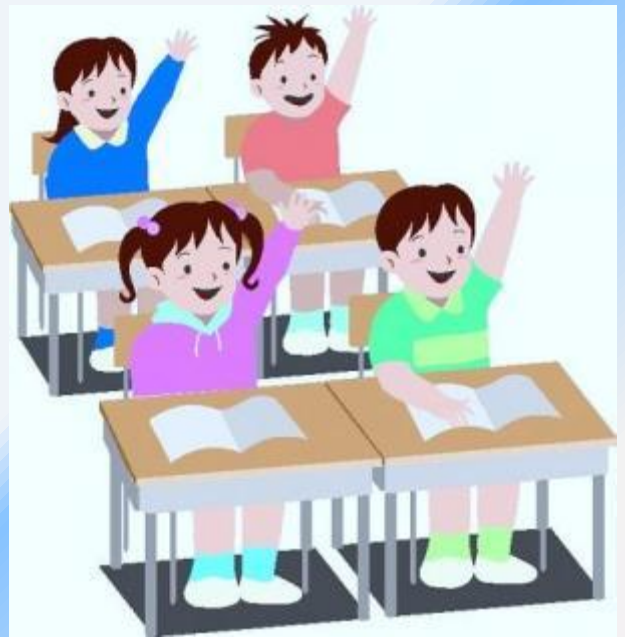

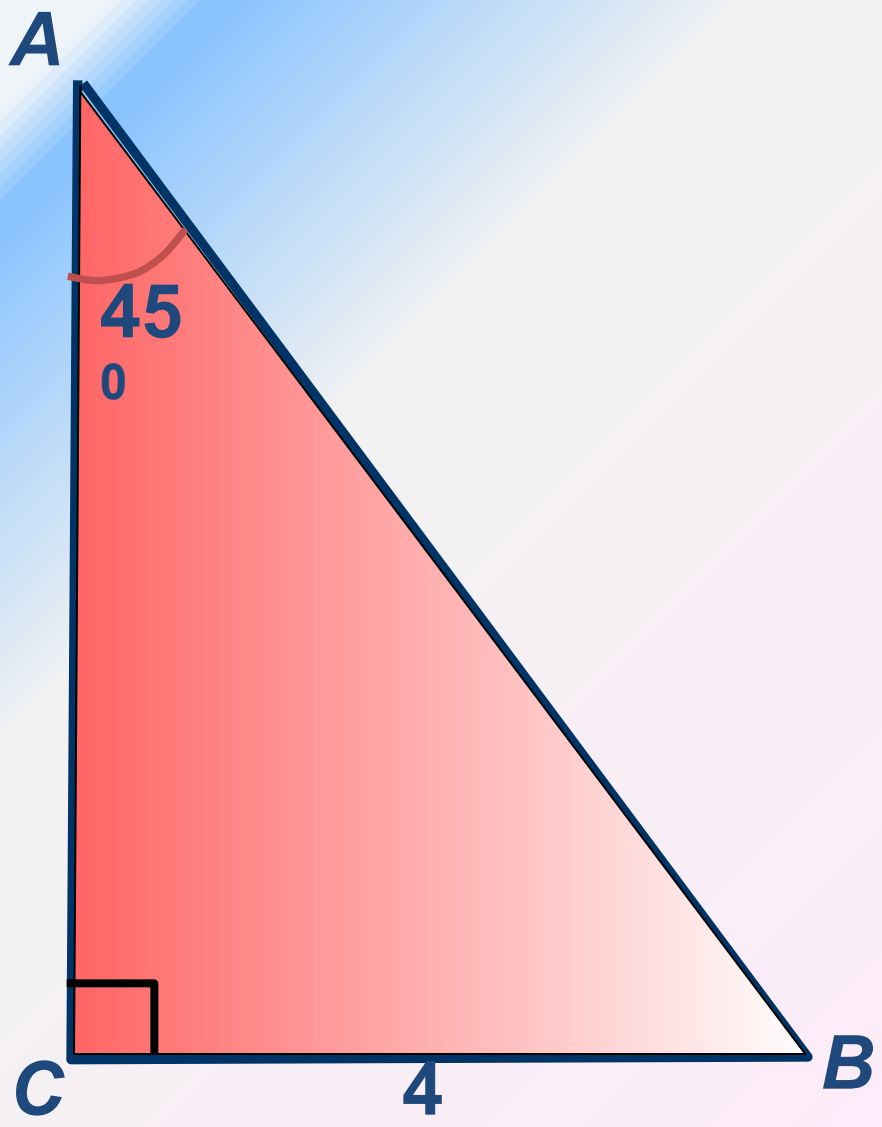

Найти: S_{ABC}

Решение задач по готовым чертежам

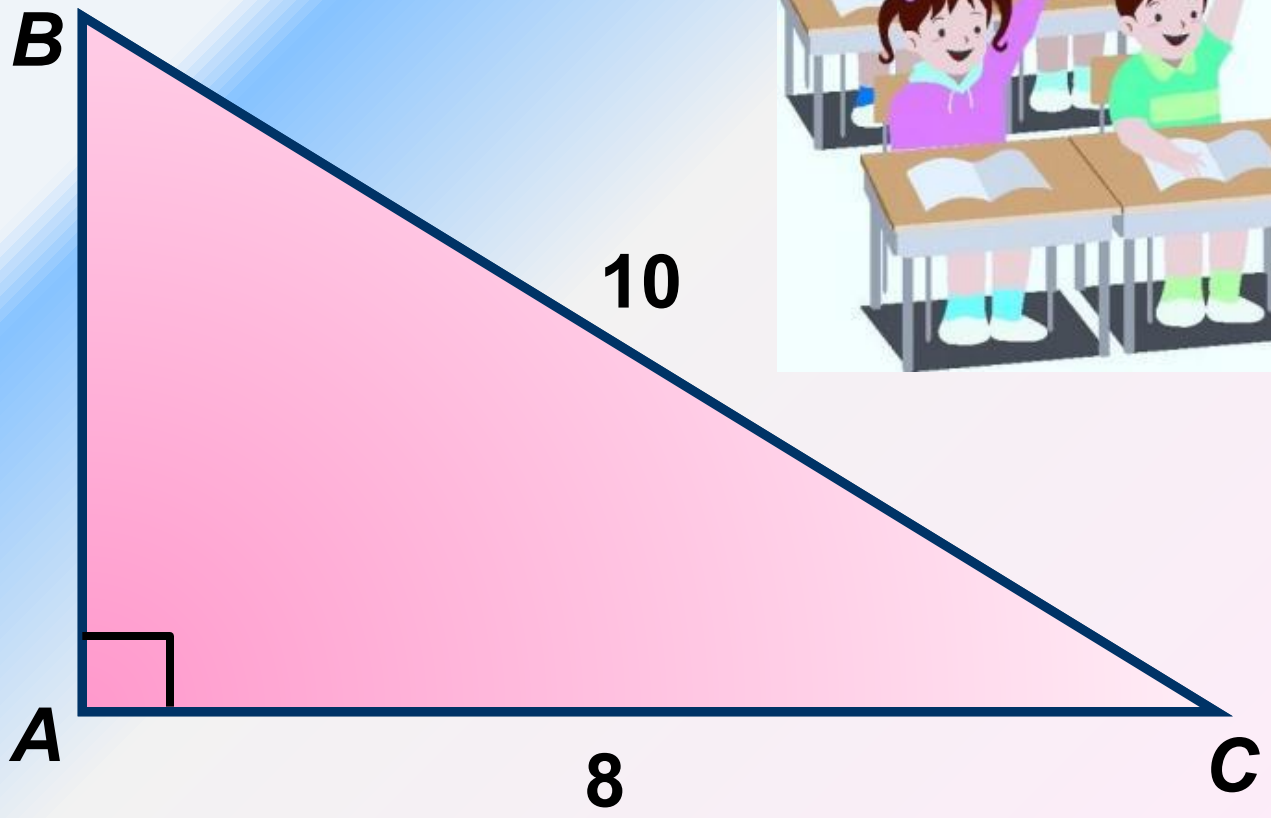

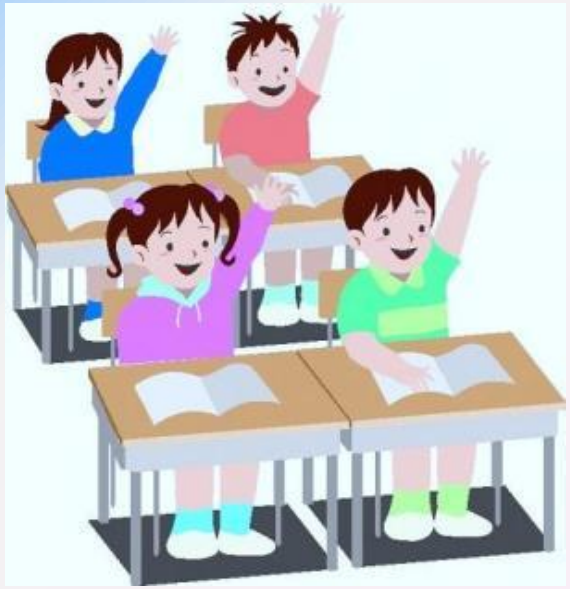

Найти: S_{ABC}

«Лучший способ изучить что-либо - это открыть самому».

Джордж Пойа

a	b	c	a^2	b^2	a^2+b^2	c^2
8	6	10	64	36	**100**	**100**
5	12	13	25	144	**169**	**169**
8	15	17	64	225	**289**	**289**

Вывод: квадрат гипотенузы равен сумме квадратов катетов

01.12.16г *Классная работа.*

Теорема Пифагора

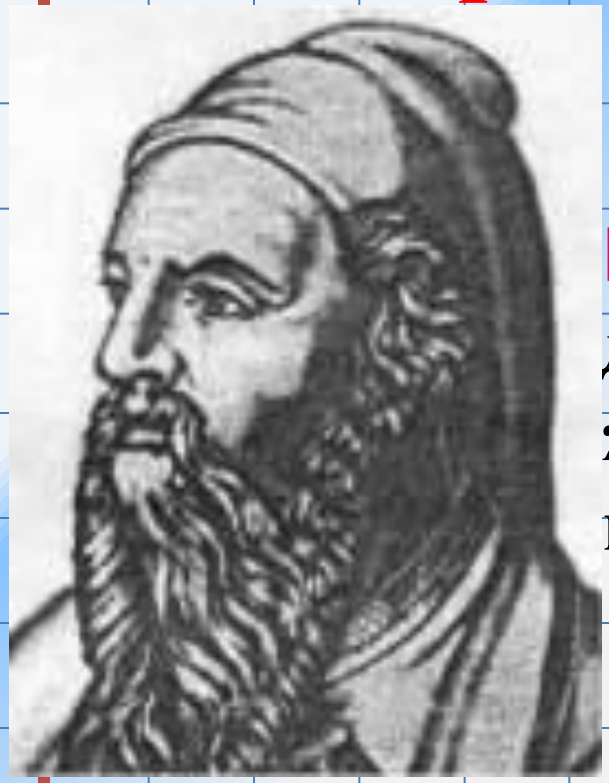

Историческая справка

Пифагор– **древнегреческий ученый, живший в VI веке до нашей эры.**

Проверь себя

Составьте по рисунку, используя теорему Пифагора, если это возможно, верное равенство:

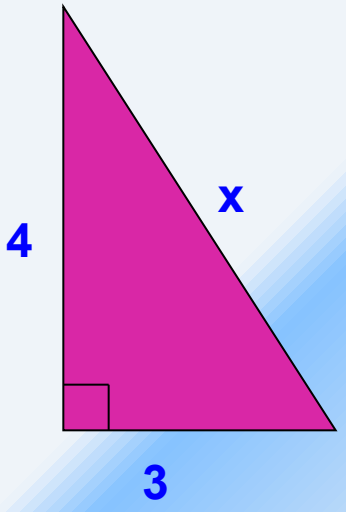

$$x^2 = 3^2 + 4^2$$

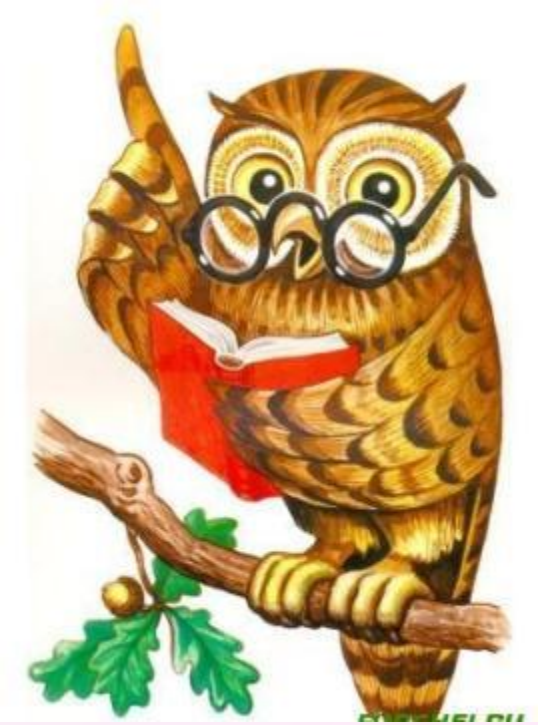

Проверь себя

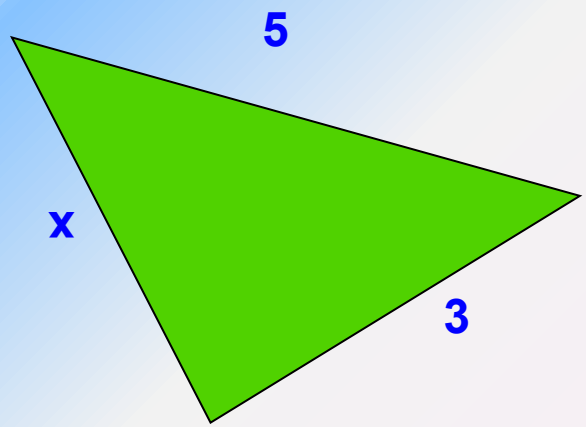

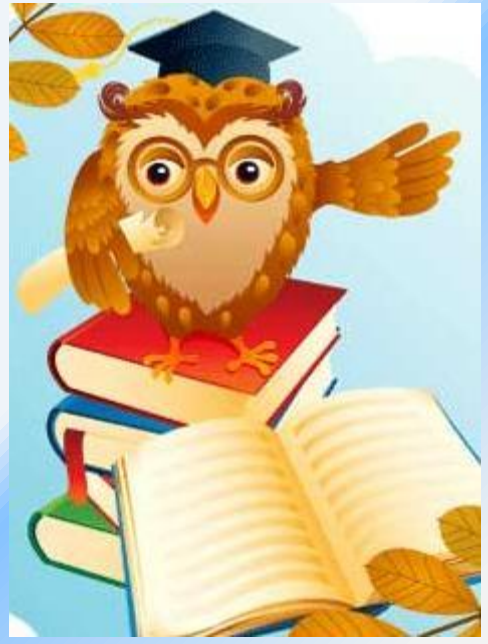

Составьте по рисунку, используя теорему Пифагора, если это возможно, верное равенство:

В данном случае <u>использовать теорему Пифагора нельзя</u> , так как неизвестно , о каком виде треугольника идет речь, а, значит утверждать , что треугольник прямоугольный нельзя.

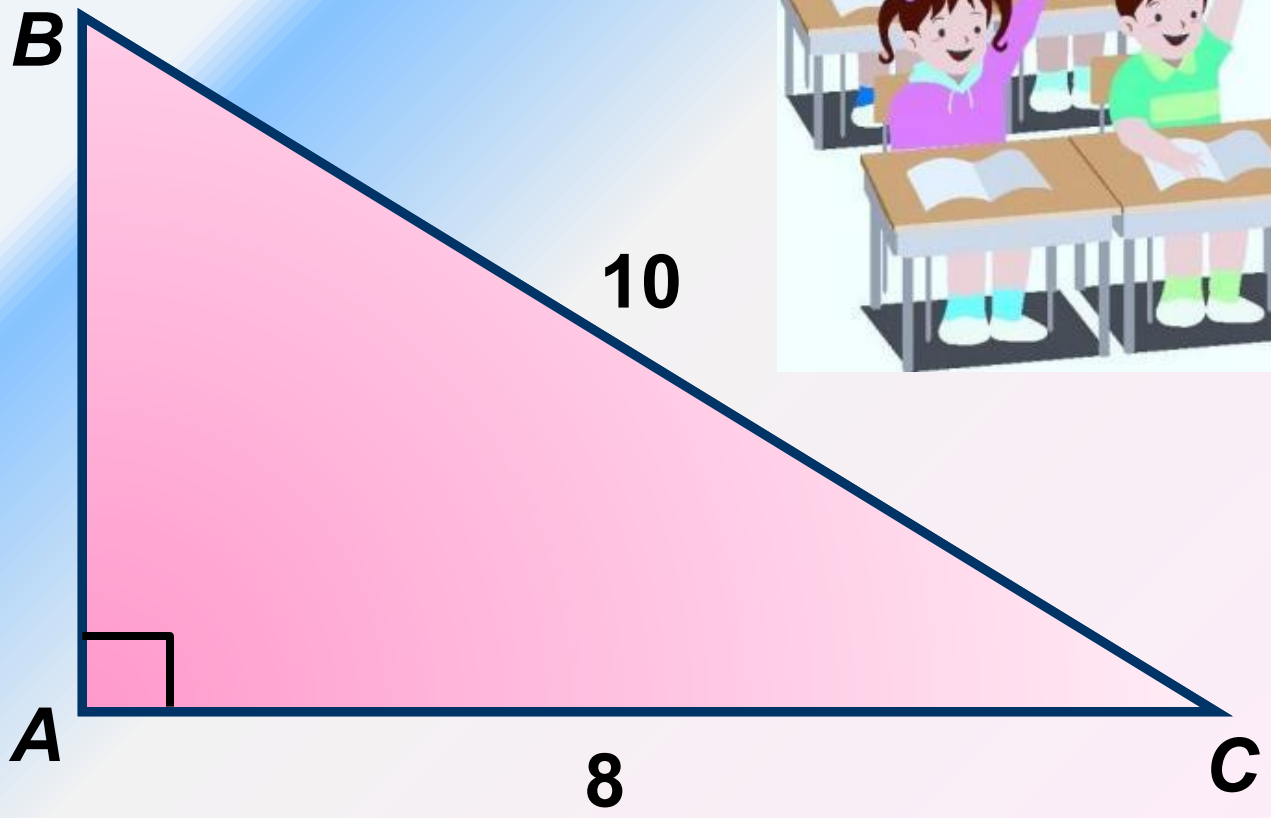

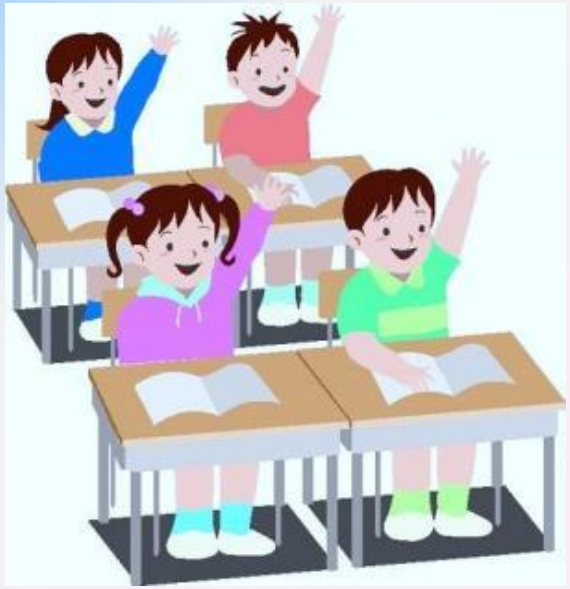

Найти: S_{ABC}

Сверимс

	1	2 Я	3	4	5
Вариант 1	**г**	**б**	**в**	**б**	**а**
Вариант 2	**в**	**в**	**г**	**б**	**в**

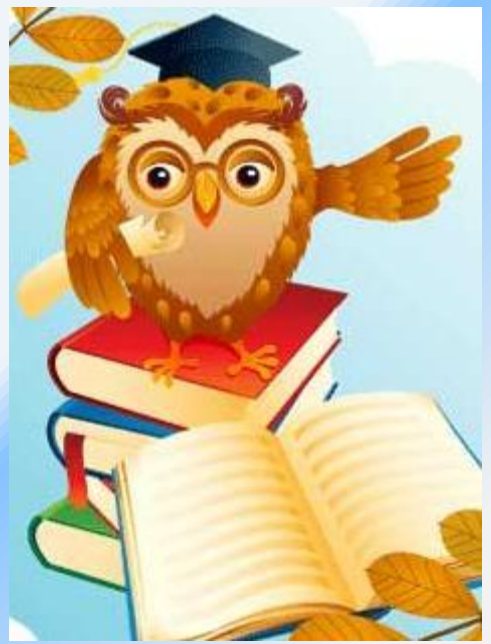

Верно: 5- отметка «5»

4- отметка «4»

3- отметка «3»

меньше 2- отметка «2»

- - Сегодня на уроке я повторил…
- - Сегодня на уроке я узнал…
- - Сегодня на уроке я научился…

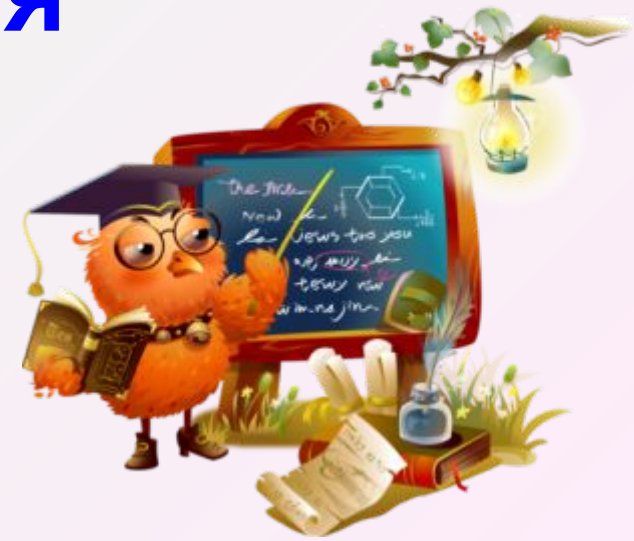

Домашнее задание

- **П.54, задачи 483 (в), 484 (б,г), 486 (б);**
- **Рабочая тетрадь: №46, 47**