Устный счёт

$25 \cdot 8 = 200$ $84 - 12 = 72$

$25 + 8 = 33$ $84 + 12 = 96$

$25 - 8 = 17$ $84 \cdot 12 = 1008$

$84 : 12 = 7$ $84 + 25 = 109$

Вычислите периметр прямоугольника, если его стороны равны:

6 см и 4 см

8см и 12 см

9М и 10 м

Вычислите периметр квадрата со стороной:

4м

6м

11м

27м

Вычислите периметр треугольника, у которого все стороны равны:

7 см

10 см

15 дм

43 м

16.12. Площадь.
Формула площади прямоугольника.

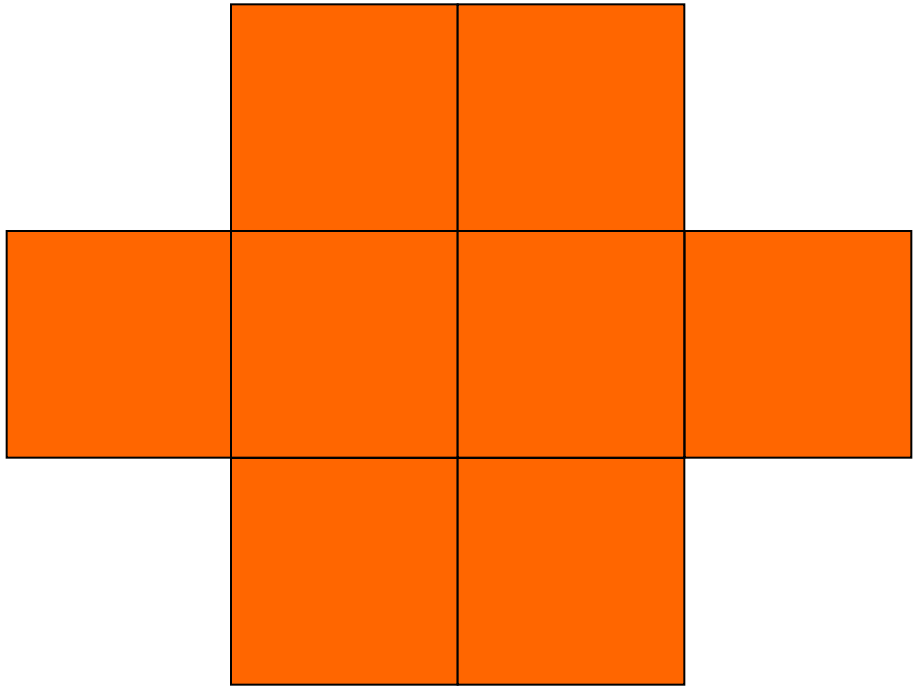

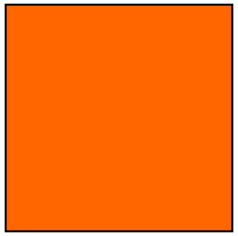

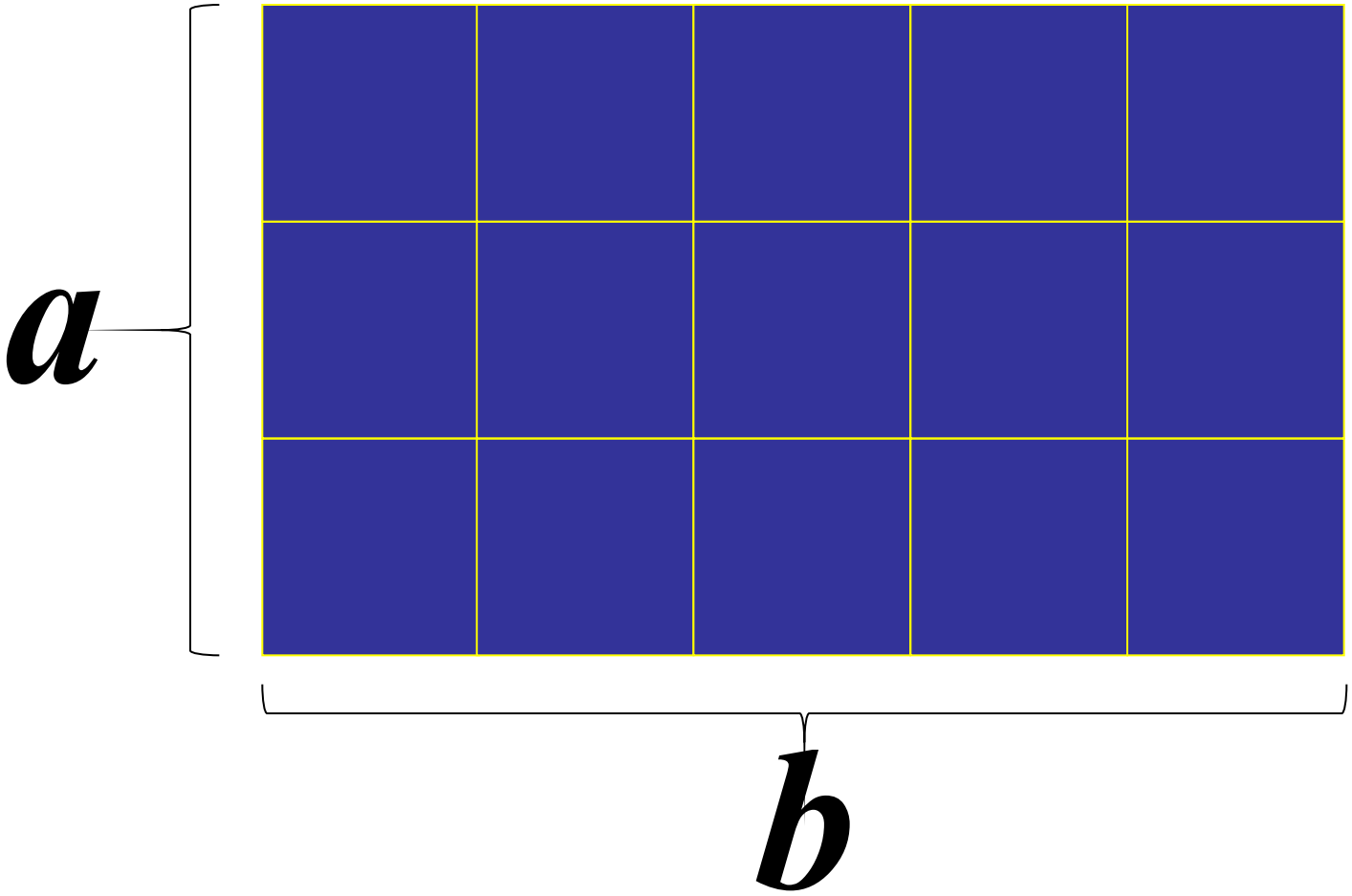

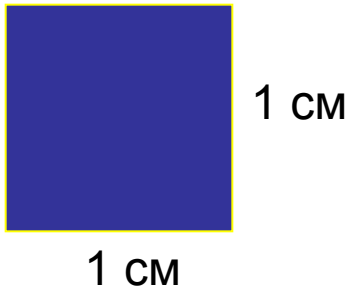

$$S = a \cdot b$$

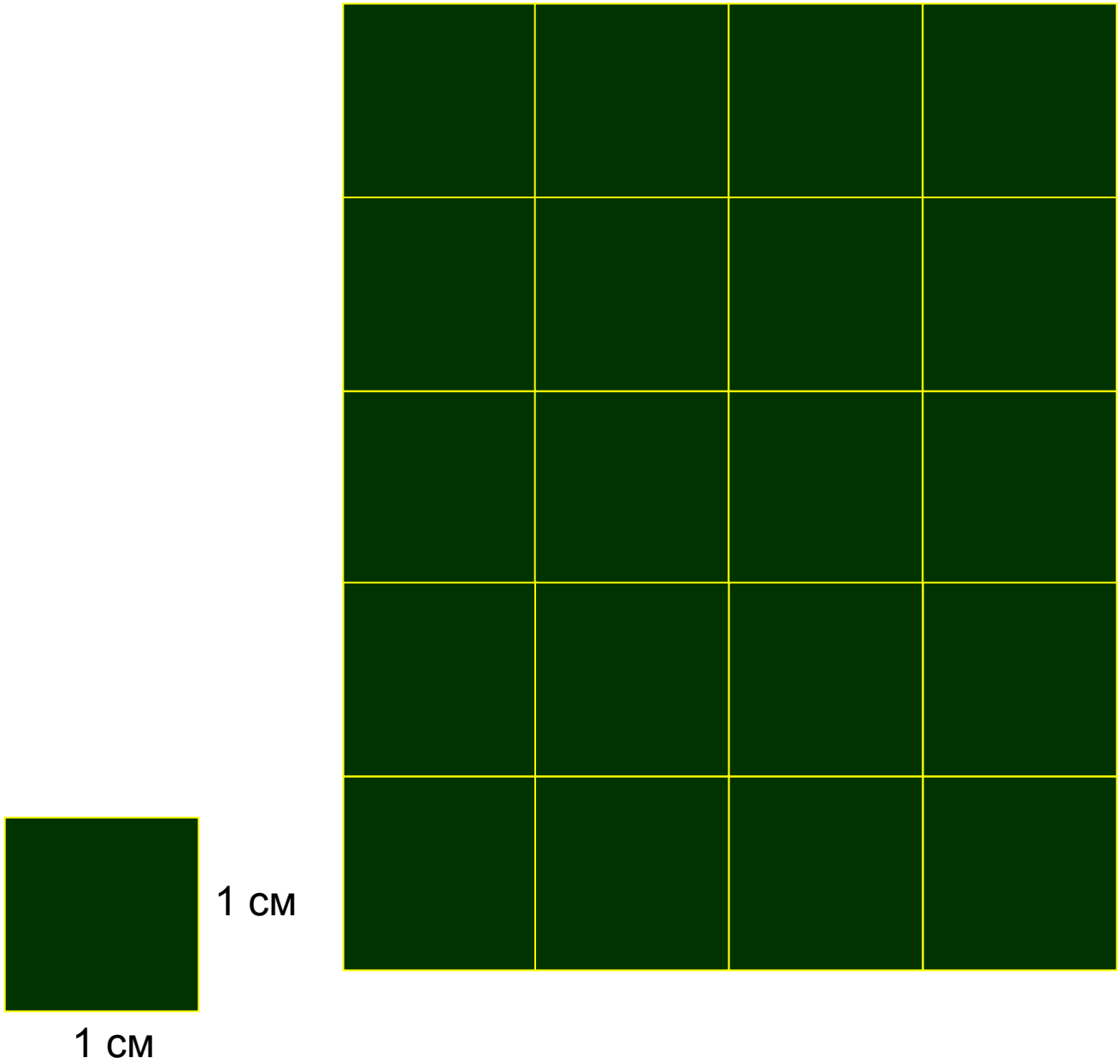
1 см
1 см

1. Площади равных фигур равны

2. Площадь всей фигуры равна сумме площадей её частей

3. Площадь квадрата равна квадрату его стороны

Выполнить самостоятельно:

Вариант 1:

(6656 : 512 + 28)x(1524 : 127 - 7) - 150

Вариант 2:

(4992 : 384 - 8)x(8496 : 236 + 15) + 145