Параллельные прямые

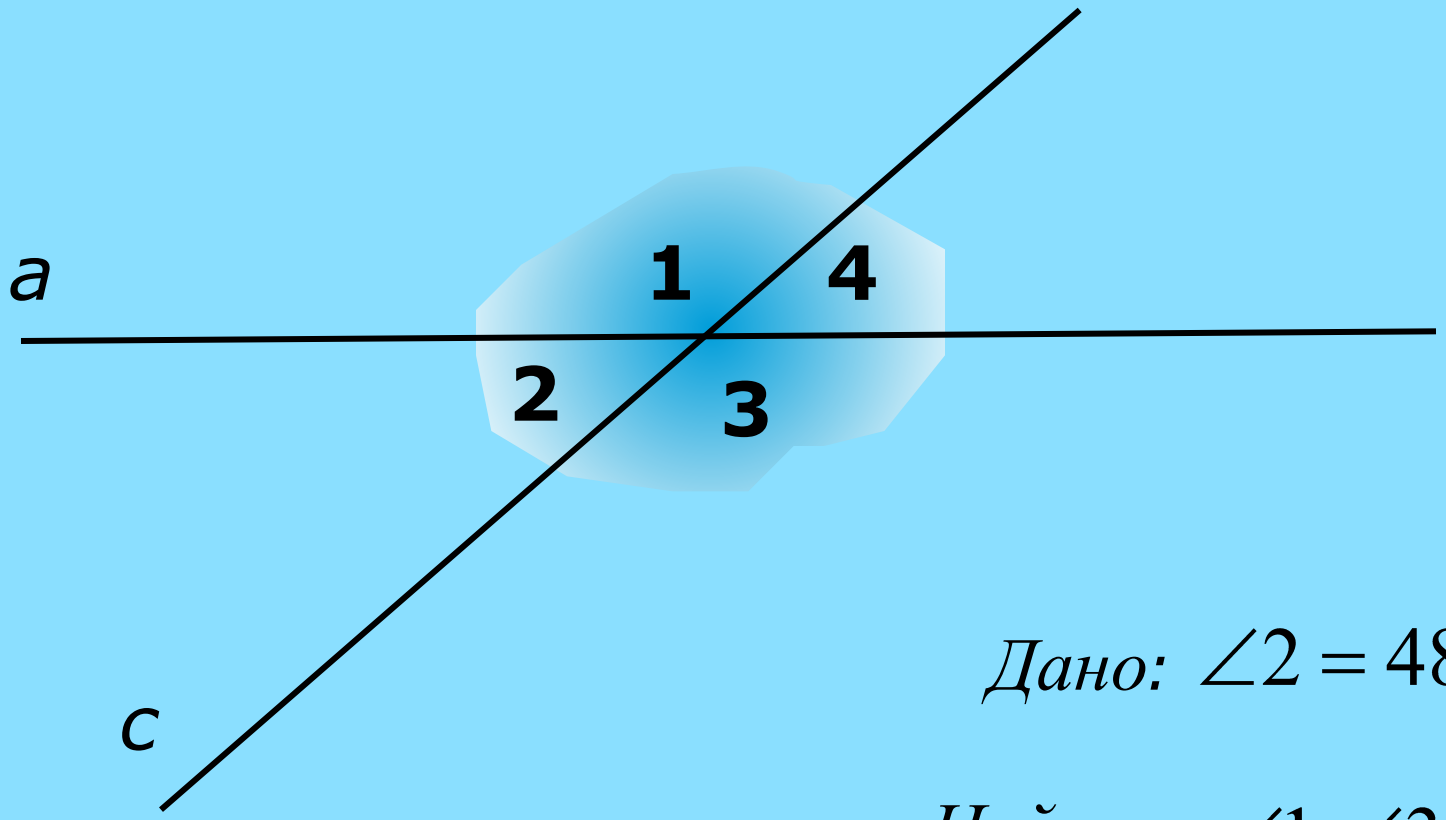

Дано: $\angle 2 = 48^0$

Найти: $\angle 1, \angle 3, \angle 4.$

Две непересекающиеся прямые на плоскости называются параллельными.

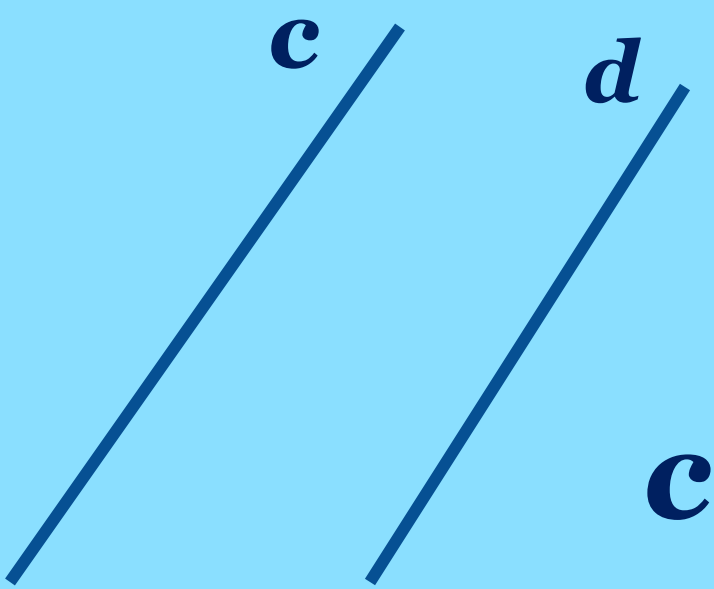

$c || d$

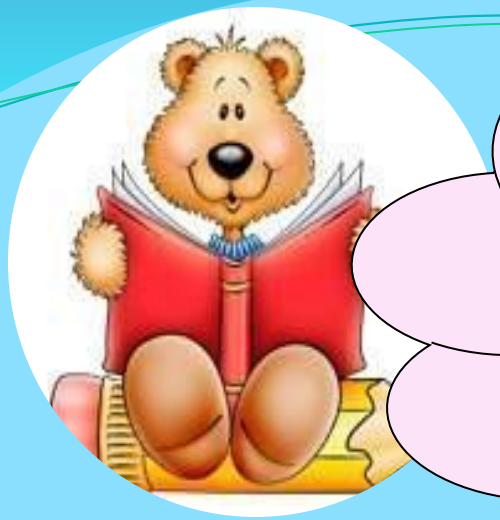

Приведите примеры параллельных прямых в окружающем мире.

Для обозначения параллельности двух прямых древнегреческие математики использовали знак «=». Но после того, как в 18 веке стали использовать знак равенства, параллельность стали обозначать с помощью знака ||.

Параллельные прямые вокруг нас

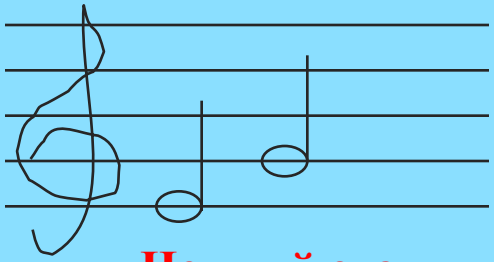

Нотный стан

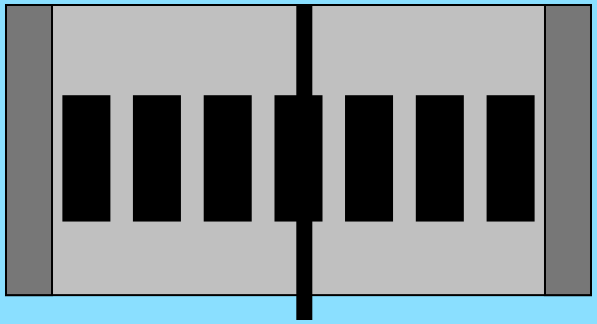

Пешеходный переход

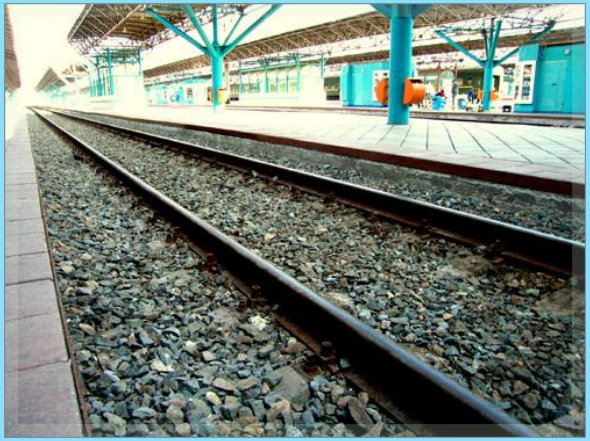

Рельсы

Эти линии все знают.
Направление храня,
Они дружно убегают
В бесконечность от меня.
Мы частенько их встречаем,
Невозможно все назвать:
Пара рельсов у трамвая,
В нотоносце целых пять...
Даже если линий много,
Не смешать одну с другой:
Они держат очень строго
Расстоянье меж собой.
Параллельные Прямые -
Славный, вежливый народ:
Ни одна из них другие
Никогда не зачеркнет.

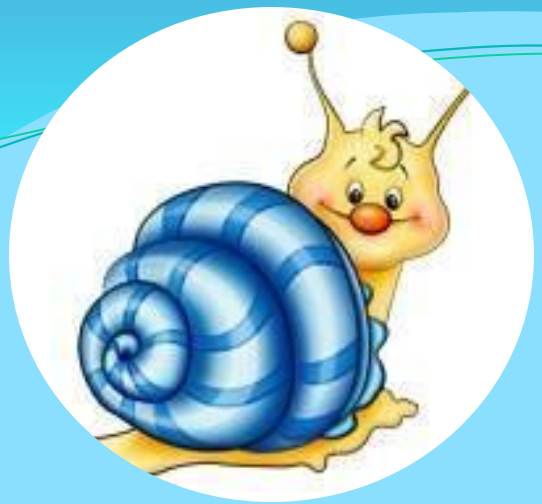

Какие геометрические фигуры получились?

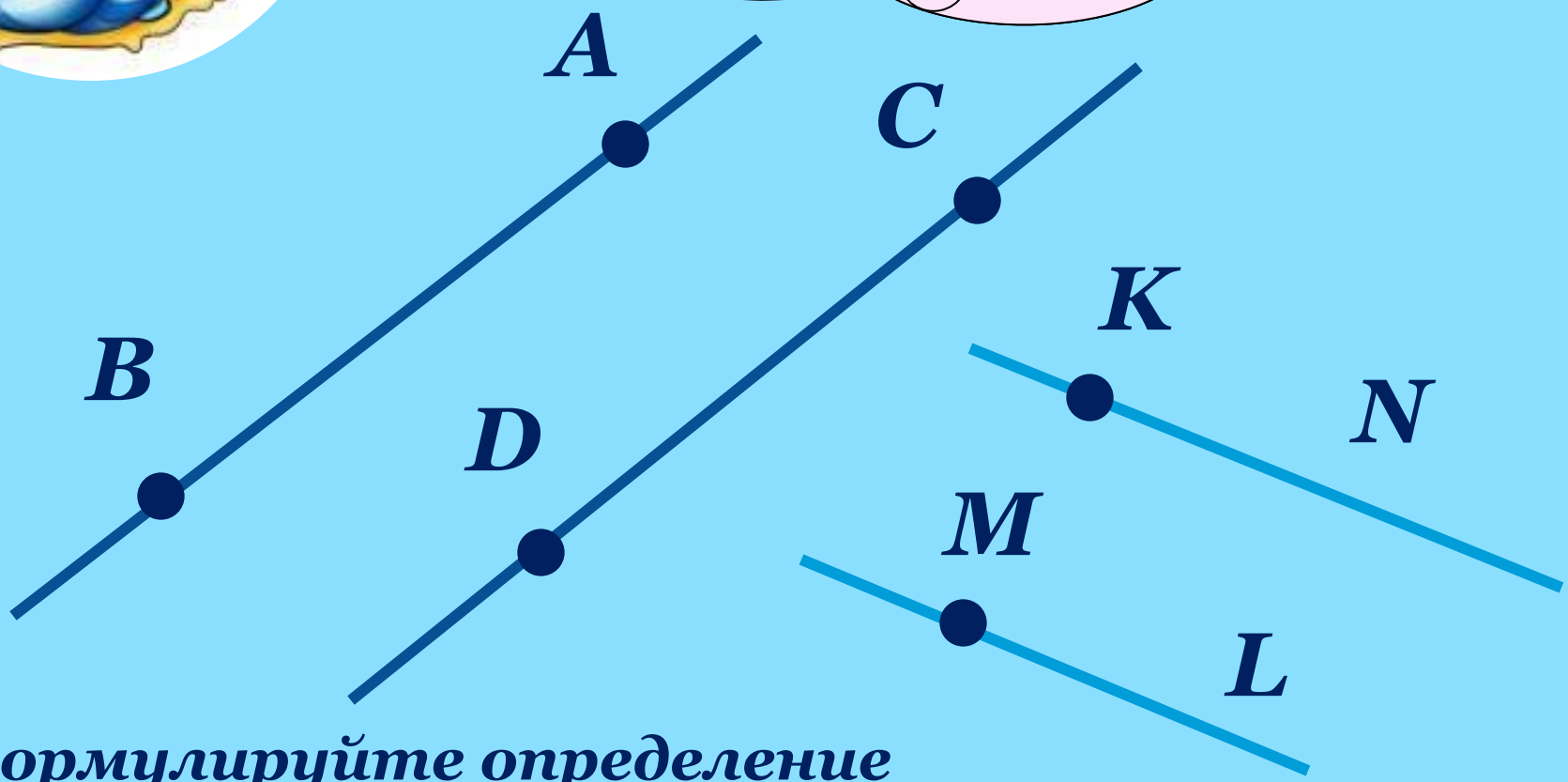

Что можно сказать об этих лучах?

Сформулируйте определение параллельных отрезков (лучей).

Углы, образованные при пересечении двух прямых третьей.

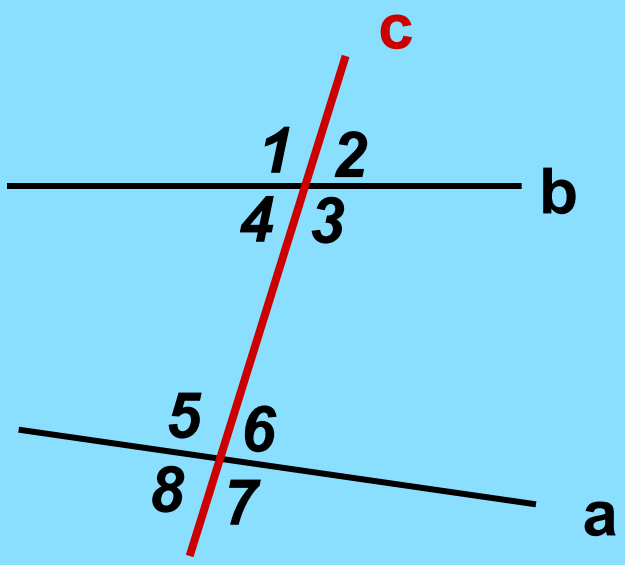

Определение. Прямая с называется секущей по отношению к прямым a и b, если она пересекает их в двух точках.

Накрест лежащие углы: 3 и 5; 4 и 6.

Односторонние углы: 3 и 6; 4 и 5.

Соответственные углы: 1и 5; 4 и 8.

2 и 6; 3 и 7.

Углы, образованные при пересечении двух прямых третьей.

Какие углы выделены?

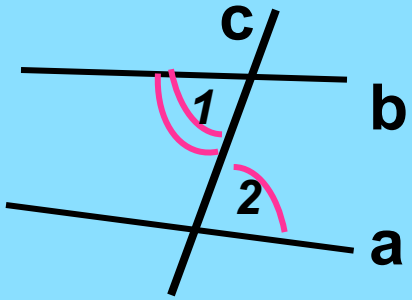

Угол 1 и угол 2 – накрест лежащие.

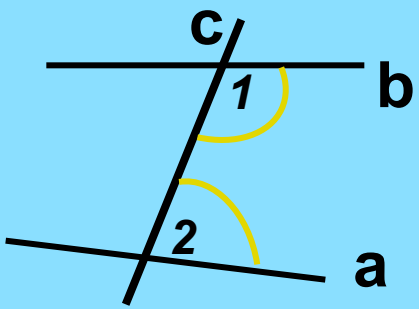

Угол 1 и угол 2 – односторонние.

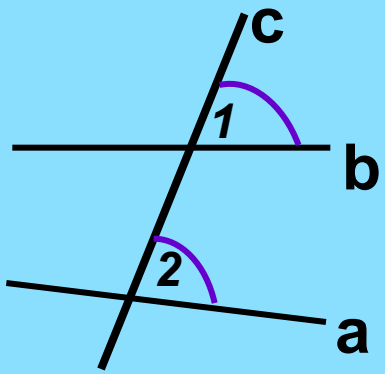

Угол 1 и угол 2 – соответственные.

Признаки параллельности двух прямых

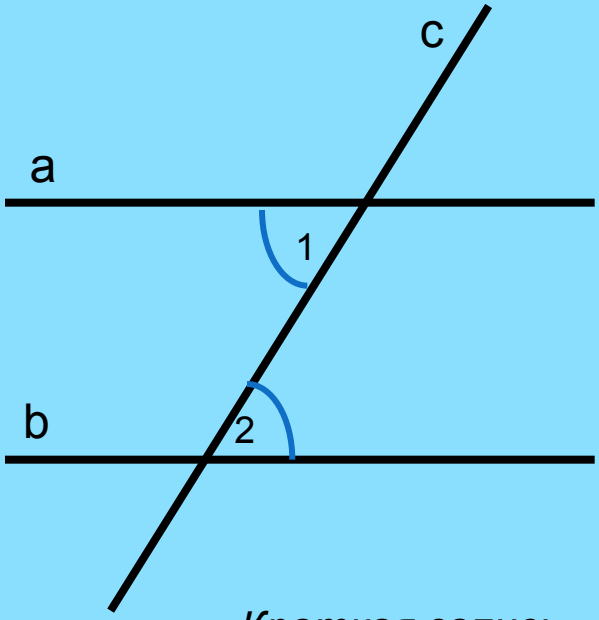

1. **Если при пересечении двух прямых секущей накрест лежащие углы равны, то прямые параллельны.**

Краткая запись ➡ 1. Если $\angle 1 = \angle 2$, то $a \parallel b$.

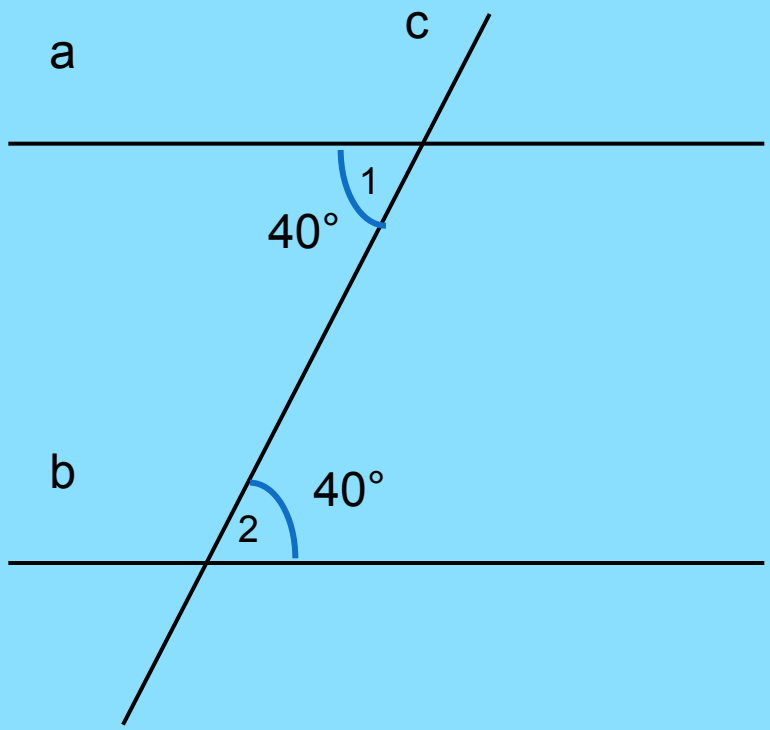

ДА

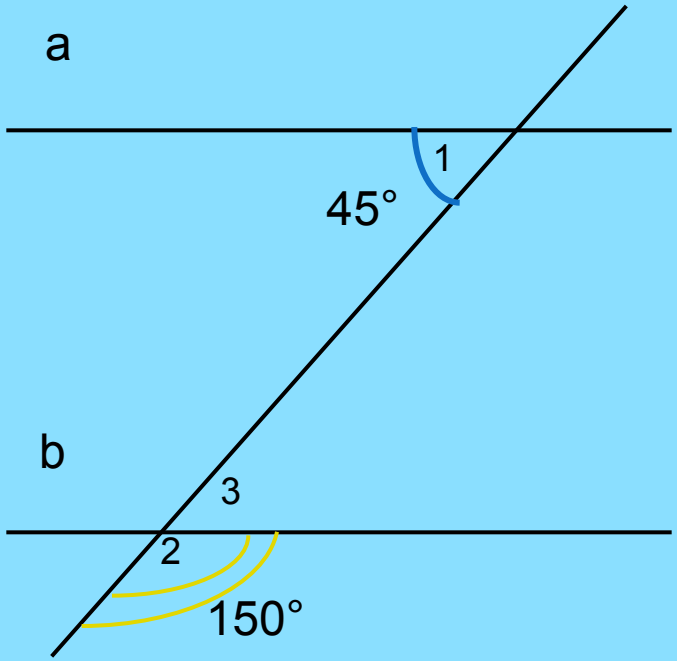

НЕТ

Признак параллельности двух прямых

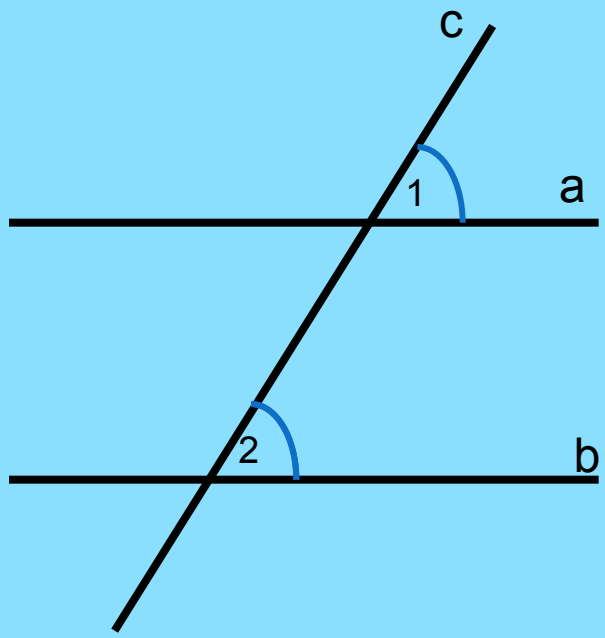

2. Если при пересечении двух прямых секущей соответственные углы равны, то прямые параллельны.

2. Если $\angle 1 = \angle 2$, то $a \parallel b$.

Параллельны ли прямые a и b?

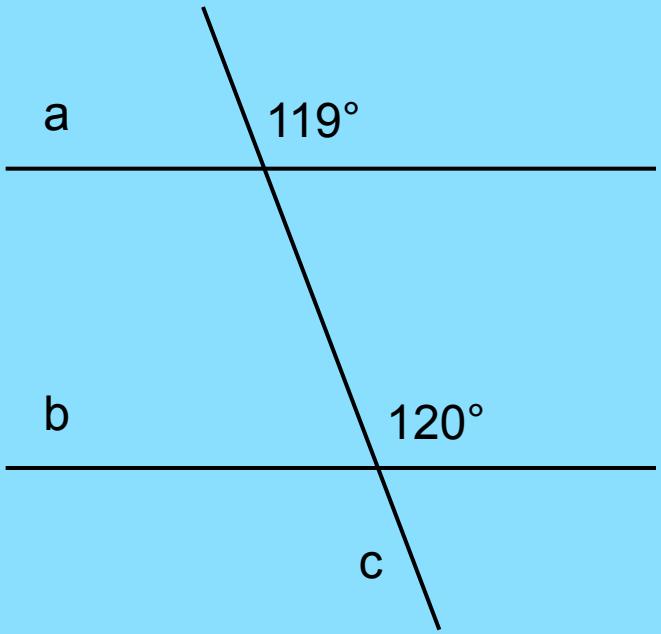

НЕТ

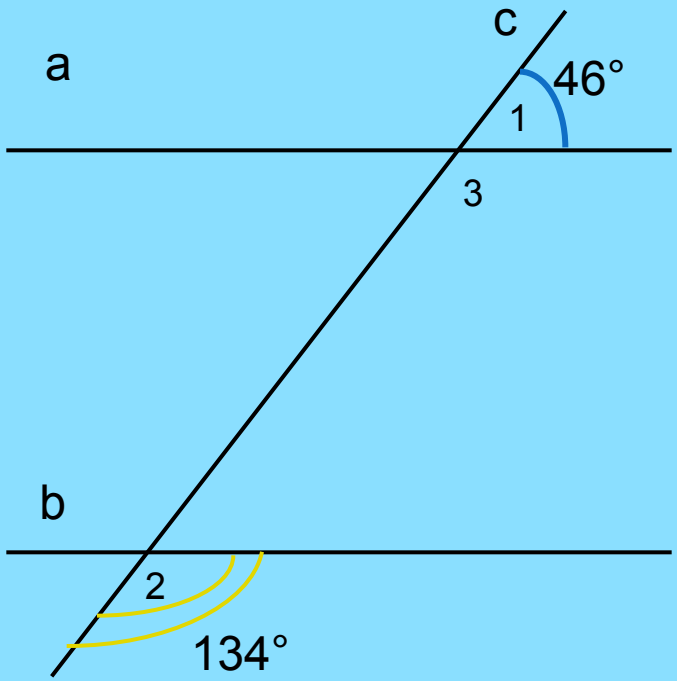

ДА

Признак параллельности двух прямых

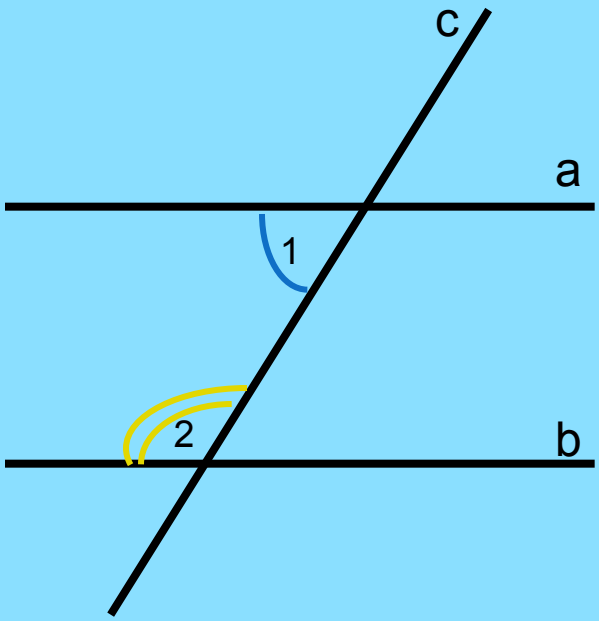

3. Если при пересечении двух прямых секущей сумма односторонних углов равна 180°, то прямые параллельны.

3. Если $\angle 1 + \angle 2 = 180°$, то $a \parallel b$.

Параллельны ли прямые a и b?

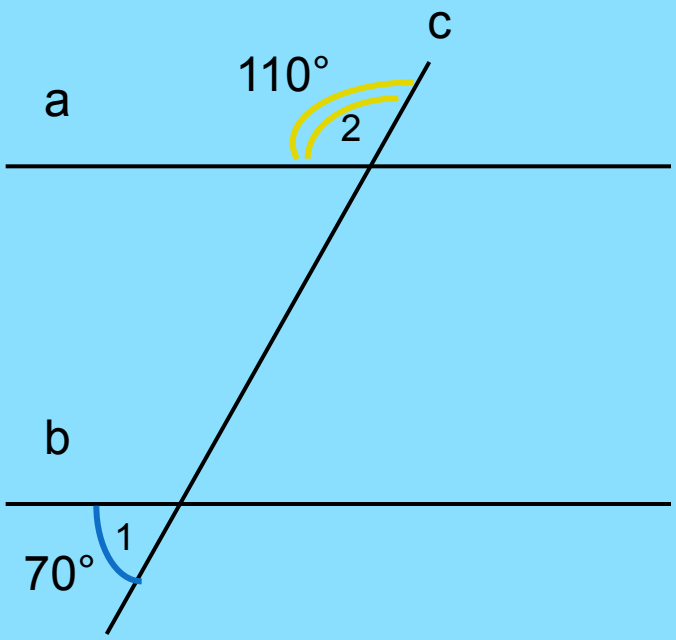

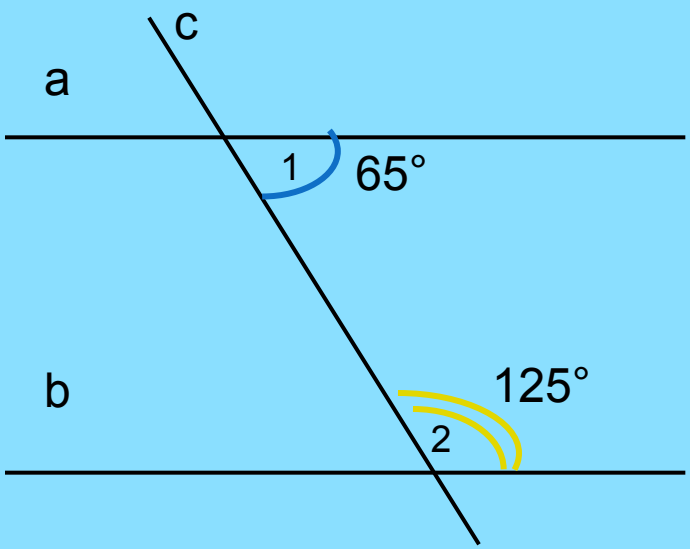

ДА

НЕТ

Гимнастика для глаз

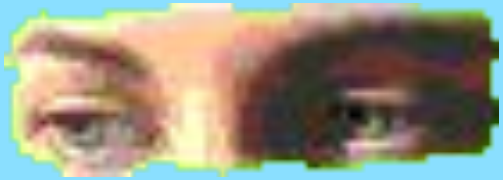

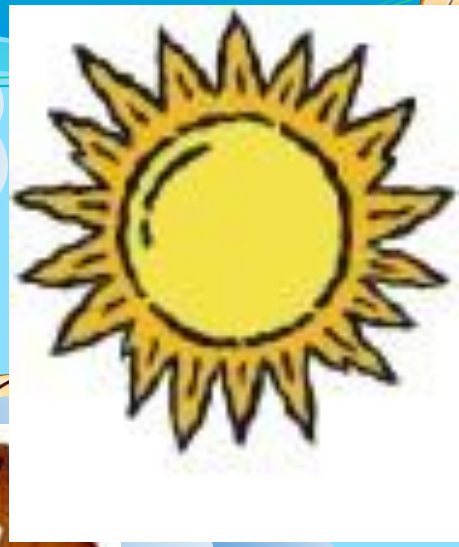

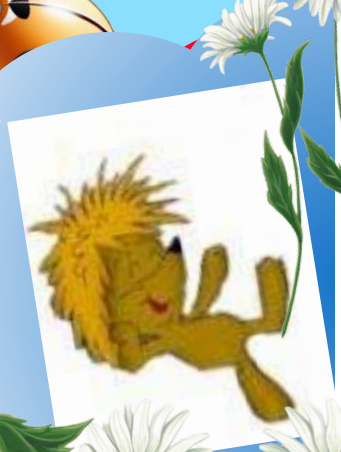

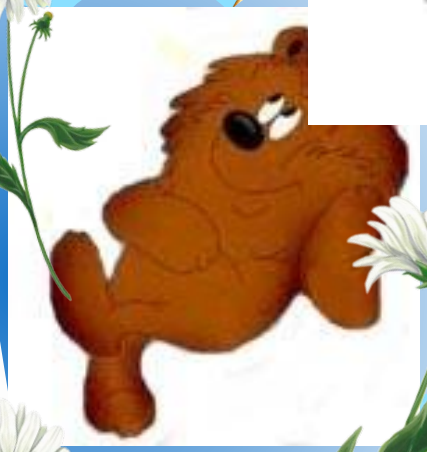

Задача №186(а)

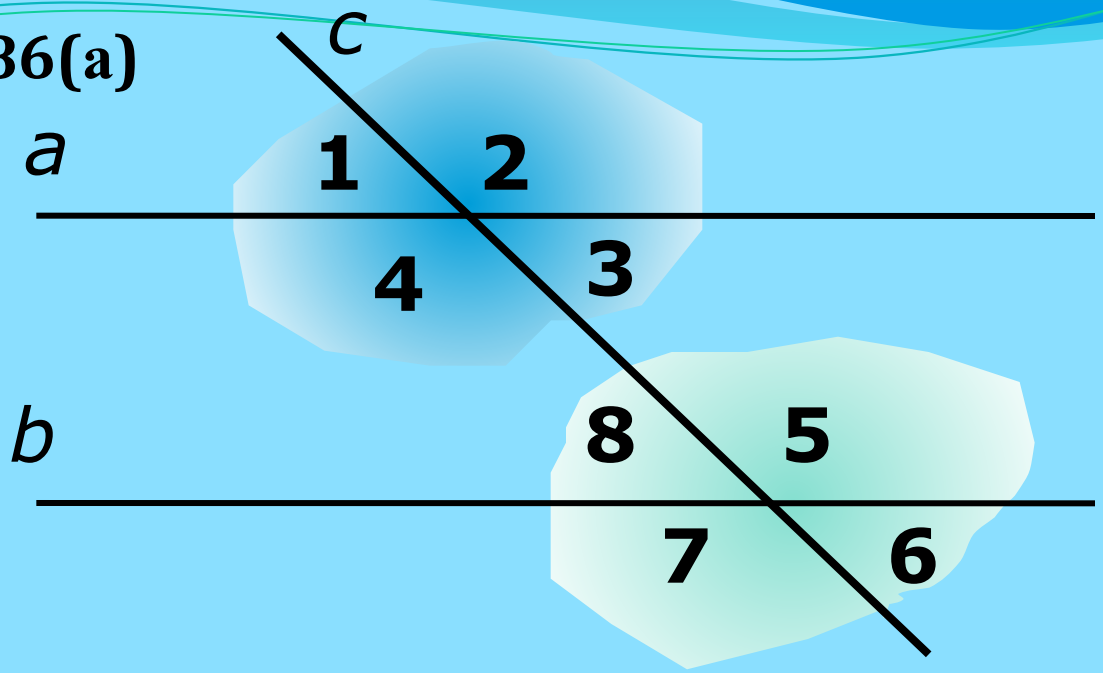

Дано: a, b, c-секущая.

$\angle 1 = 37^0$, $\angle 7 = 143^0$.

Доказать: $a \parallel b$

(Рассмотреть 3 случая)

Задача № 188

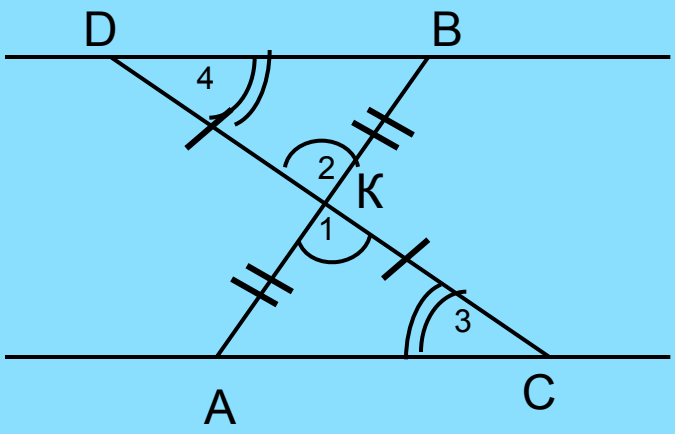

Отрезки AB и CD пересекаются в их общей середине. Докажите, что прямые AC и BD параллельны.

Д а н о: AB ∩ CD = К, АК = КВ, СК = КD.

Д о к а з а т ь: AC || BD.

Д о к а з а т е л ь с т в о:

1. ∠ 1 = ∠ 2, т.к. они вертикальные.

АК = КВ, СК = КD(К – середина отрезков)

△ АКС = △ВКD (по двум сторонам и углу между ними)).

2. В равных треугольниках соответственные углы равны, т.е. ∠ 3 = ∠ 4 .

3. ∠ 3 и ∠ 4 - накрест лежащие при прямых AC и BD и секущей CD, т.к. они равны , то AC || BD (по первому признаку параллельности двух прямых) .

На каких рисунках изображены параллельные прямые?

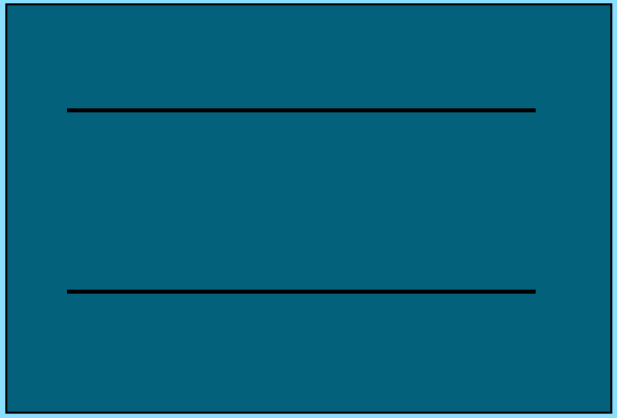

А

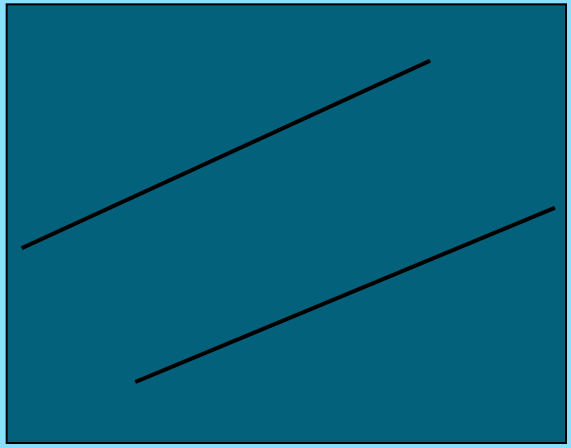

Б

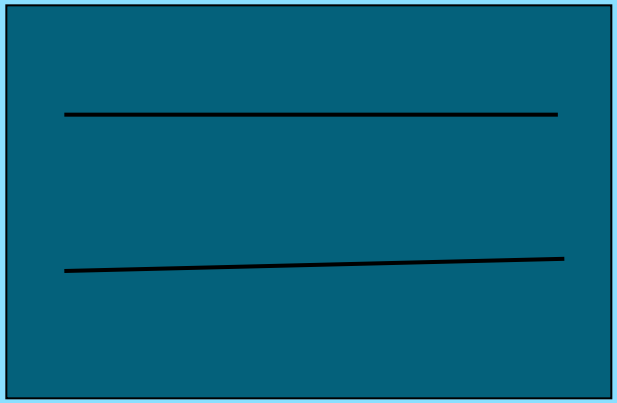

В

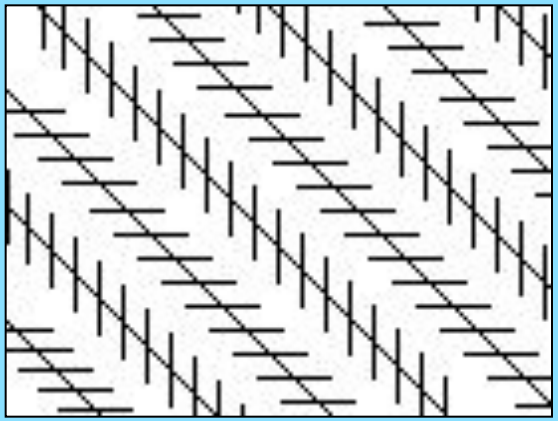

Г

Иллюзия Цолльнера

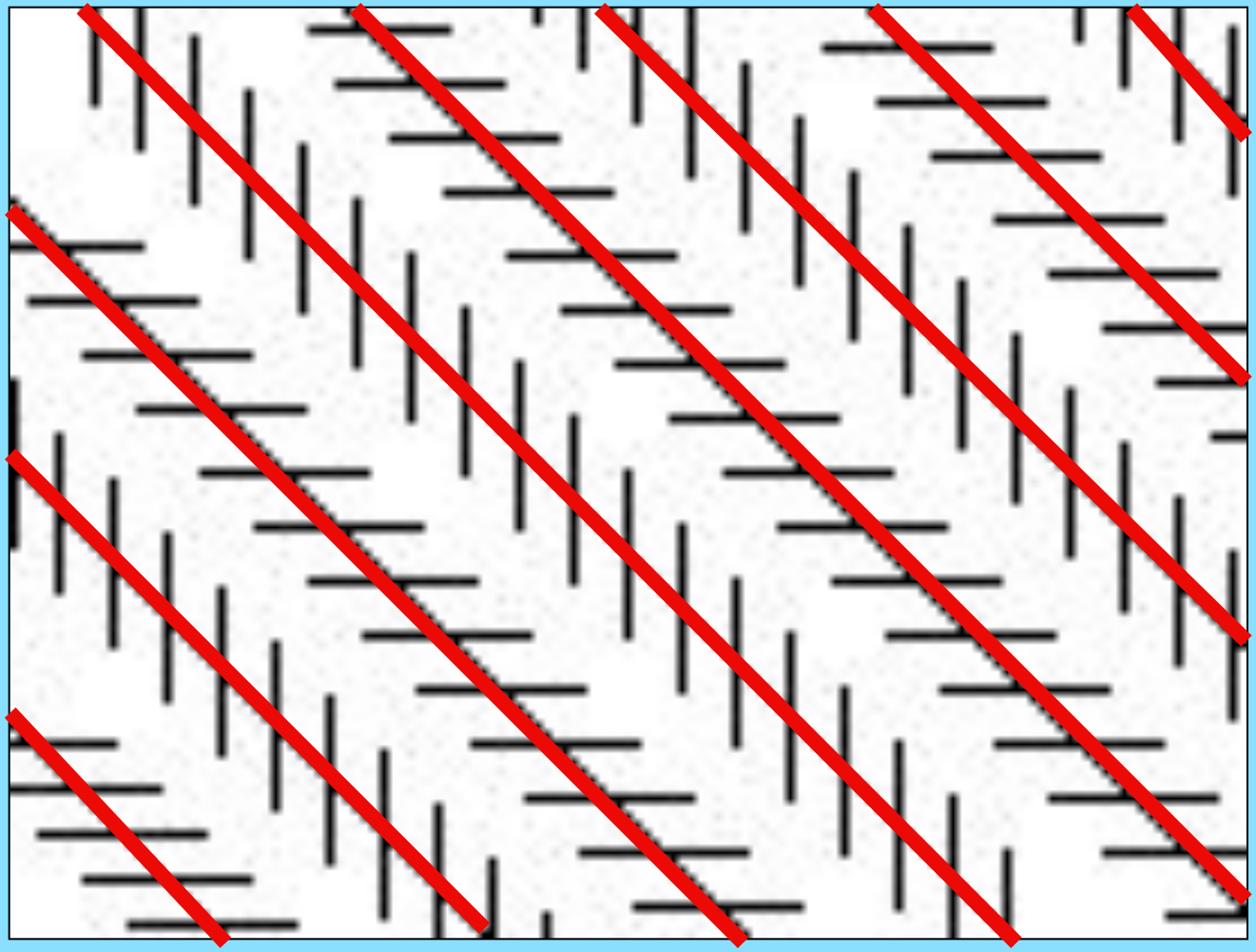

Прямые параллельны

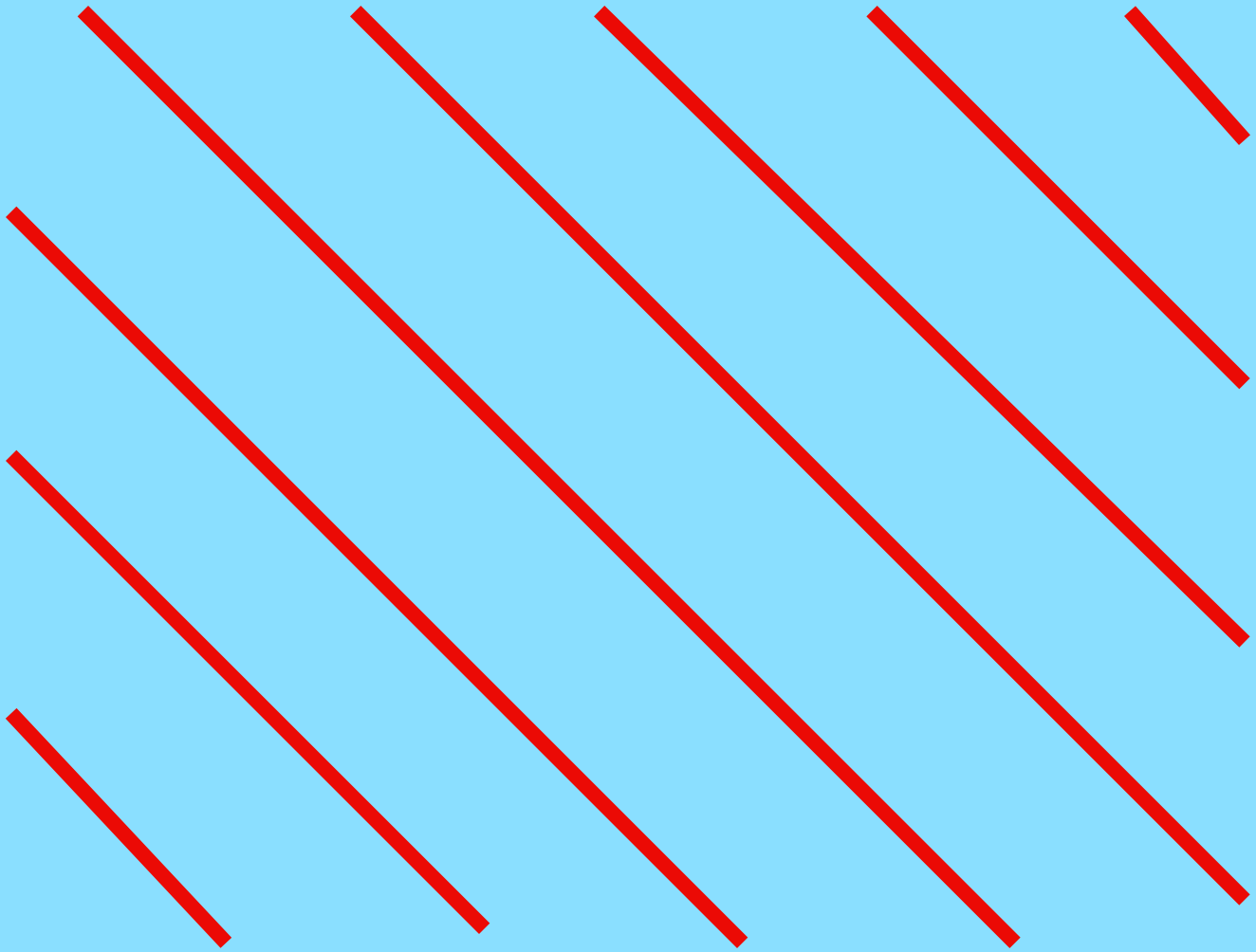

Прямые расходятся?

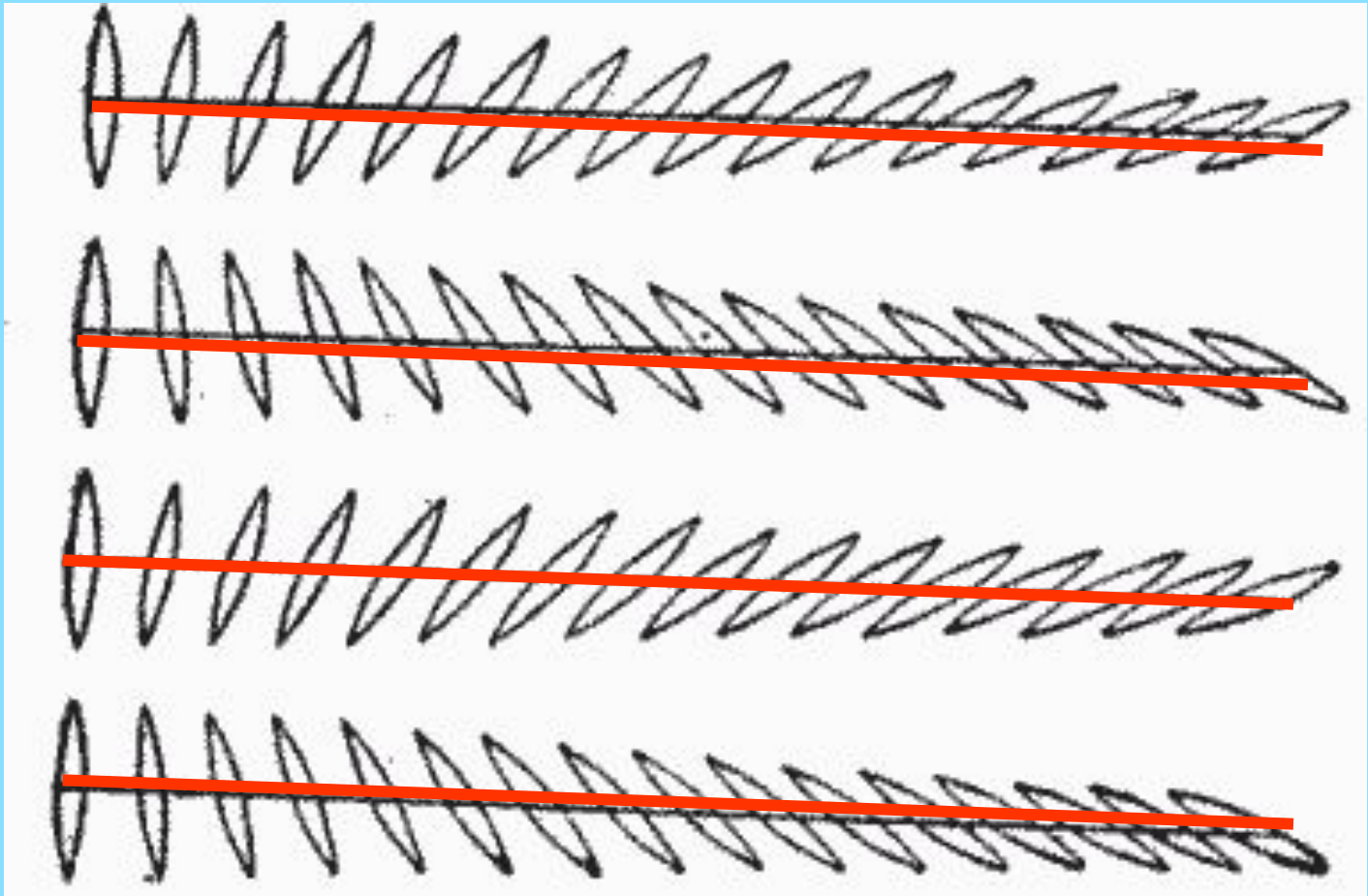

Еще одни параллельные прямые

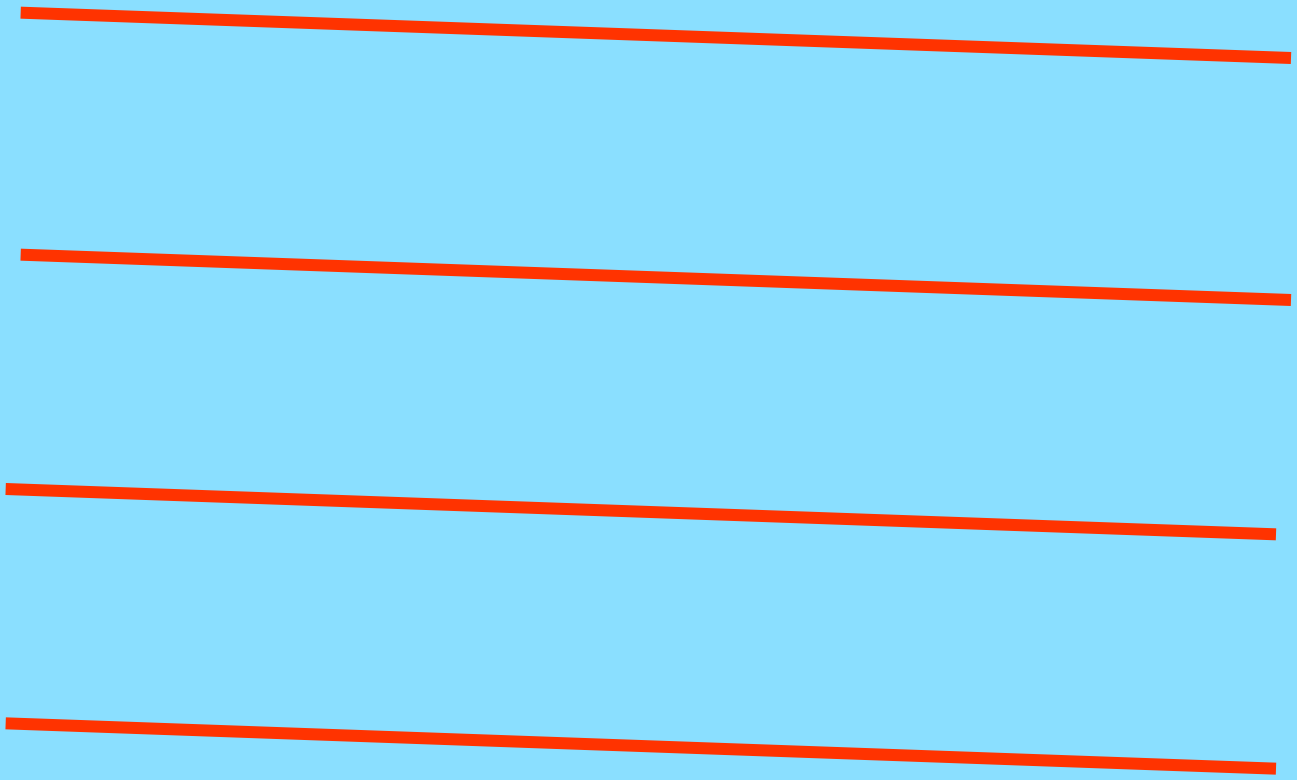

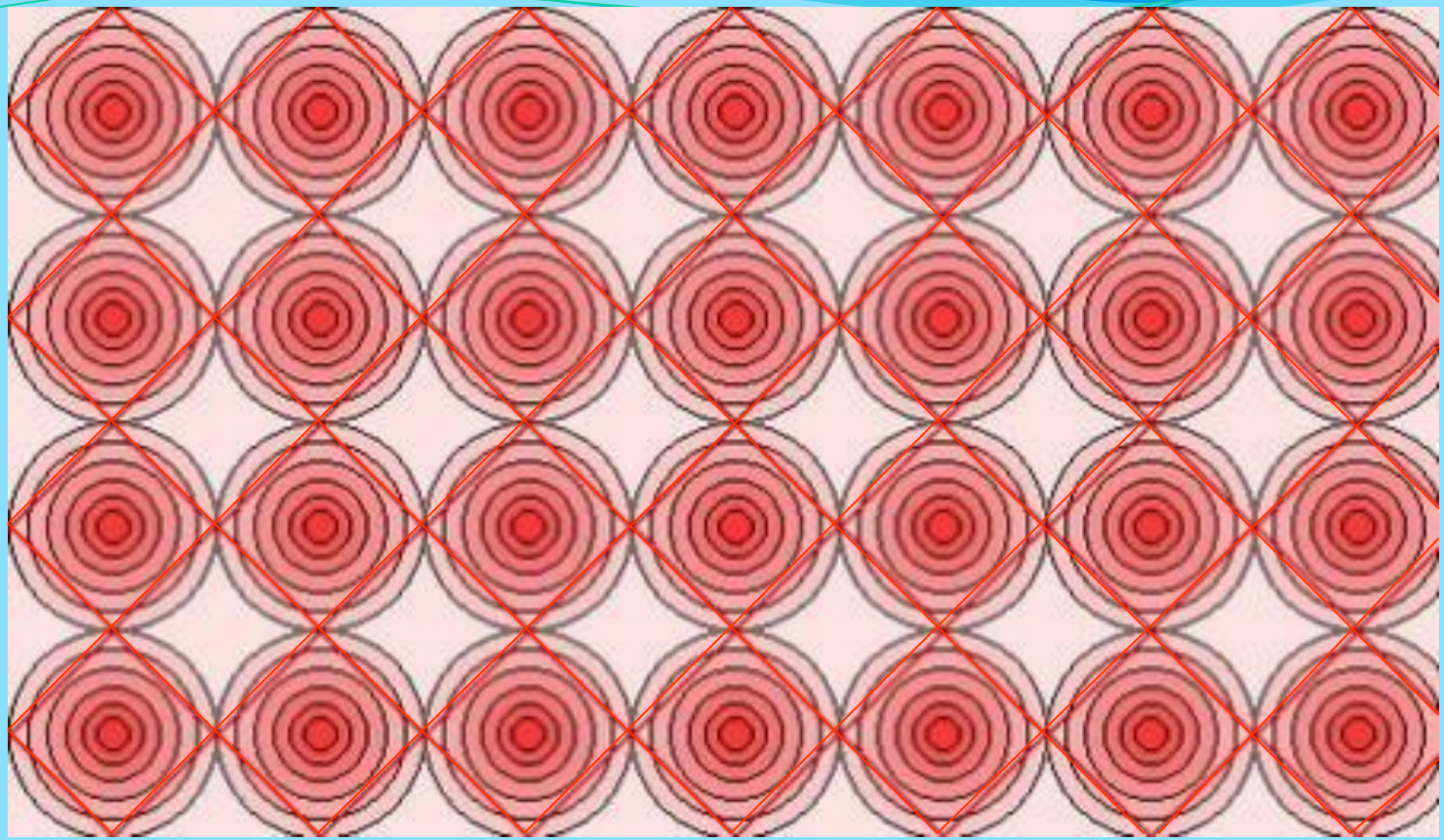

Красные линии кажутся изогнутыми.

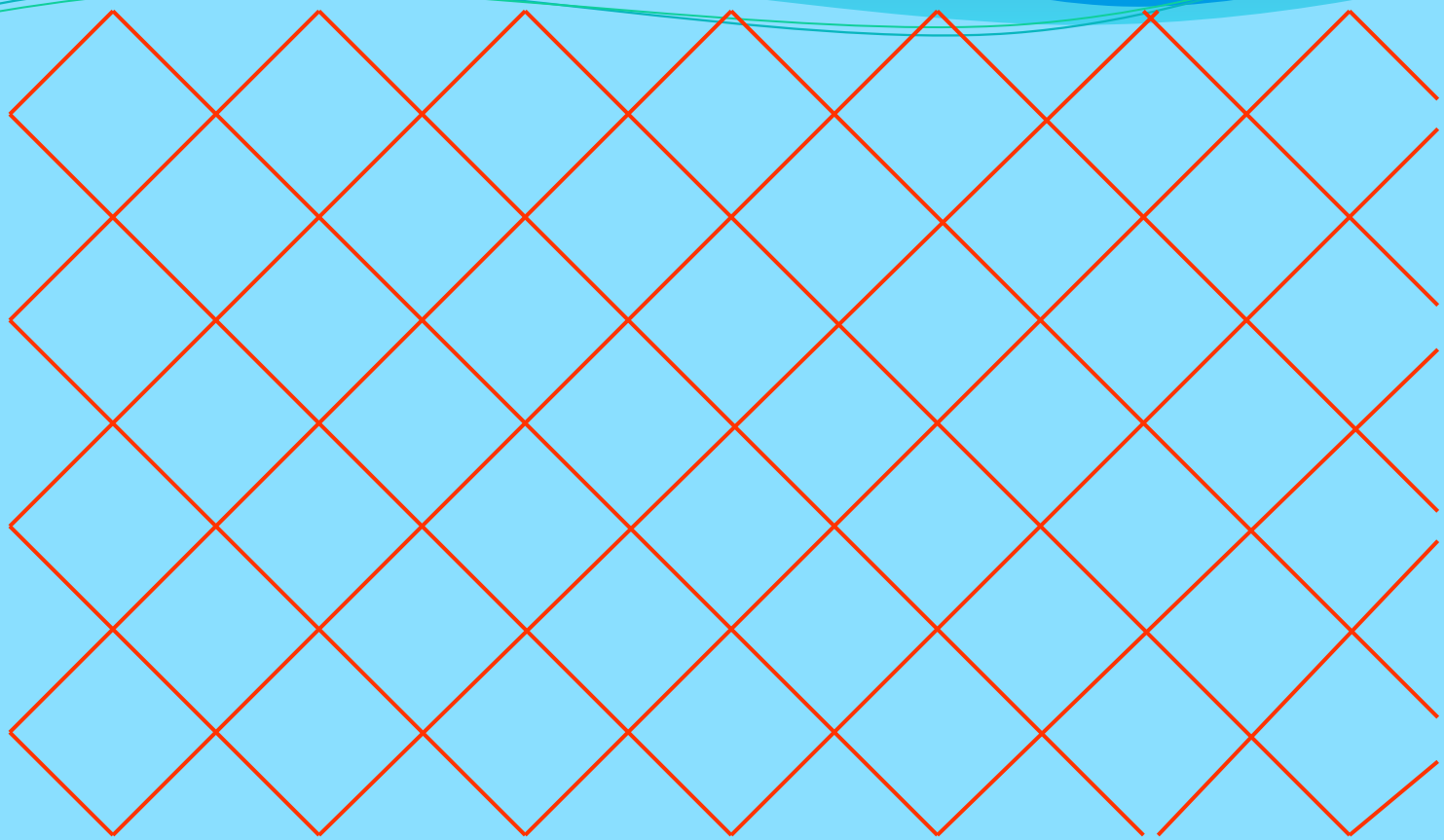

Линии – параллельные прямые.

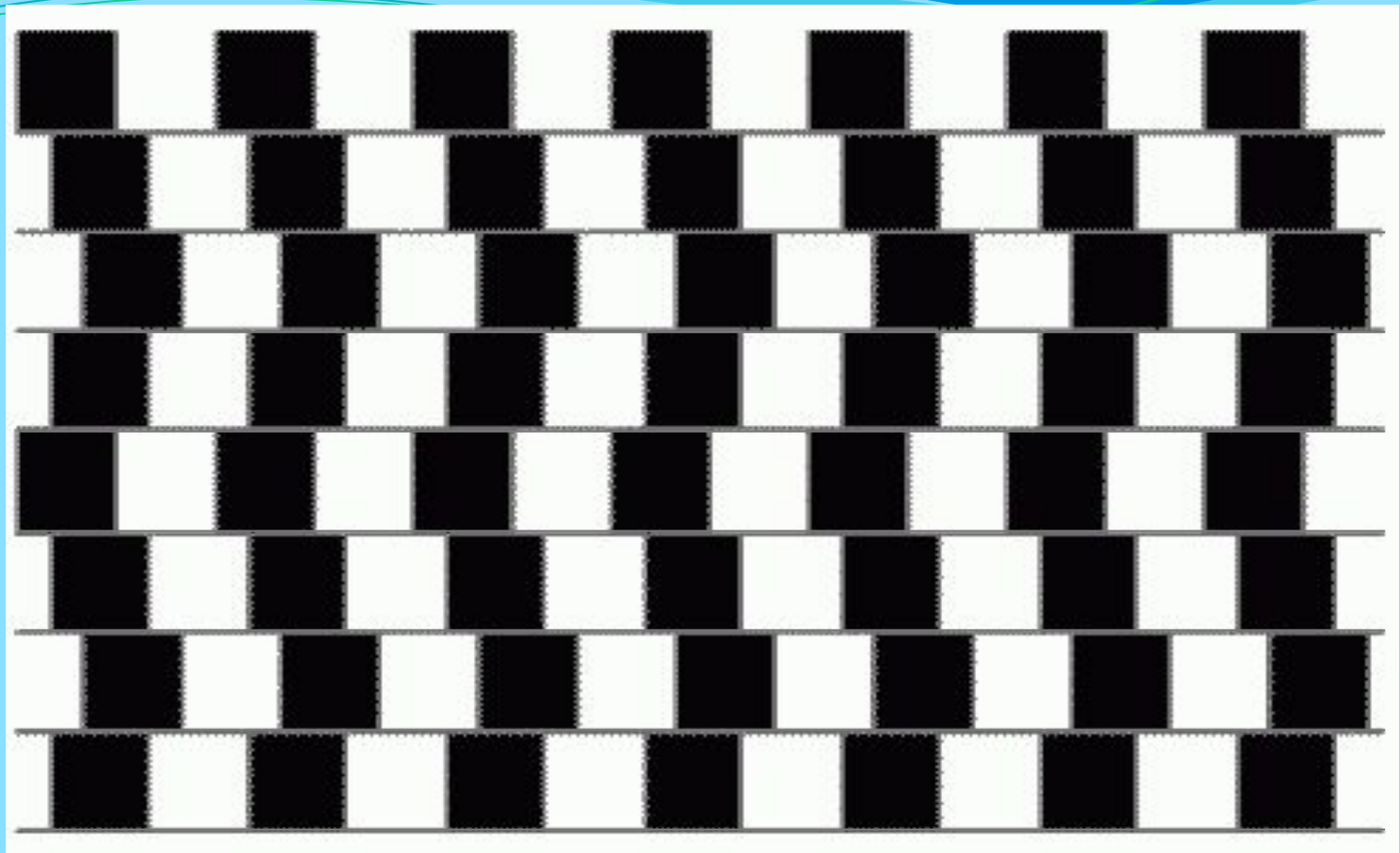

Параллельны ли горизонтальные линии?

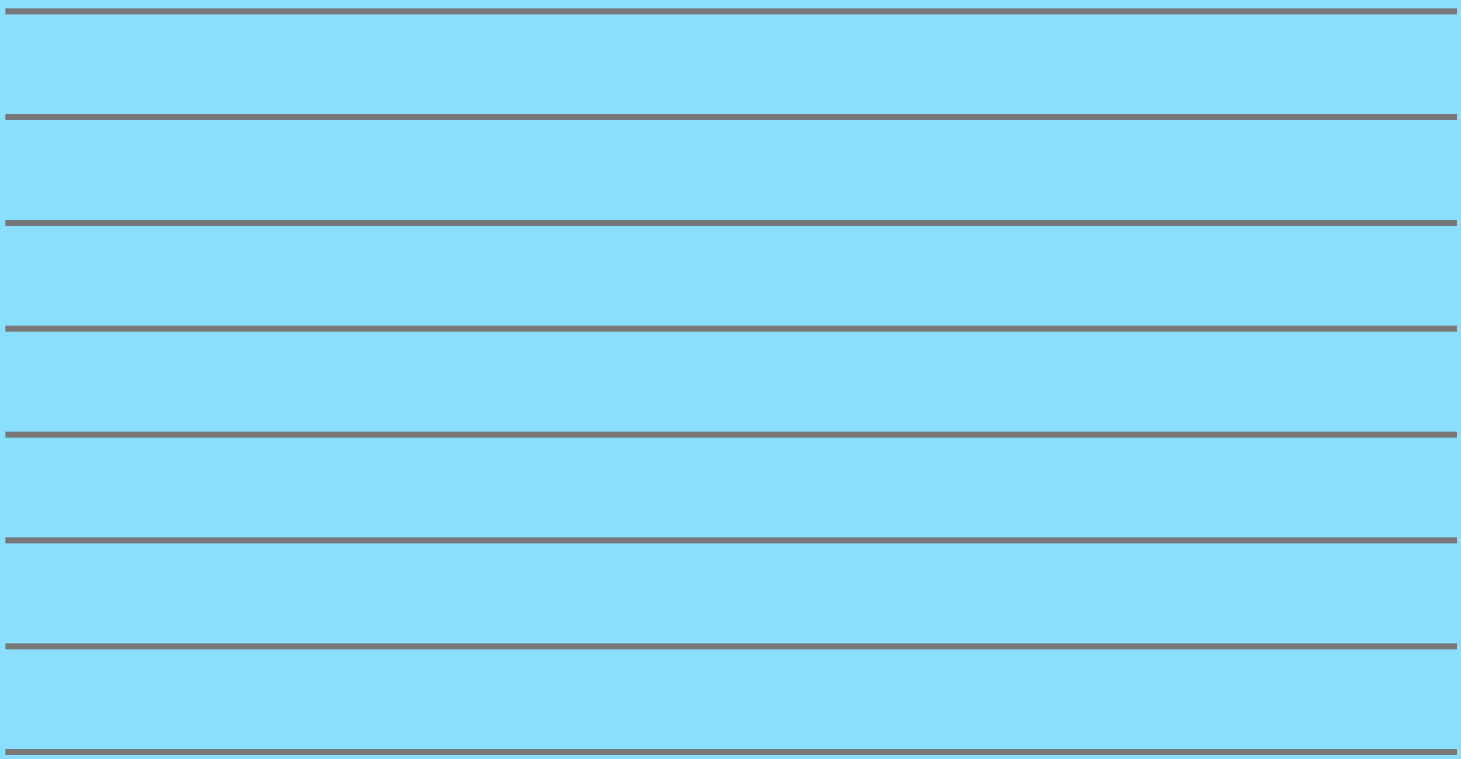

Да, параллельны!

Выводы:

Две прямые параллельны между собой, если выполняется хотя бы одно из условий:

- накрест лежащие углы равны;
- соответственные углы равны;
- сумма односторонних углов равна 180°;

Д.З. п. 24,25. стр. 54,
№186(б),
№ 187 стр.58

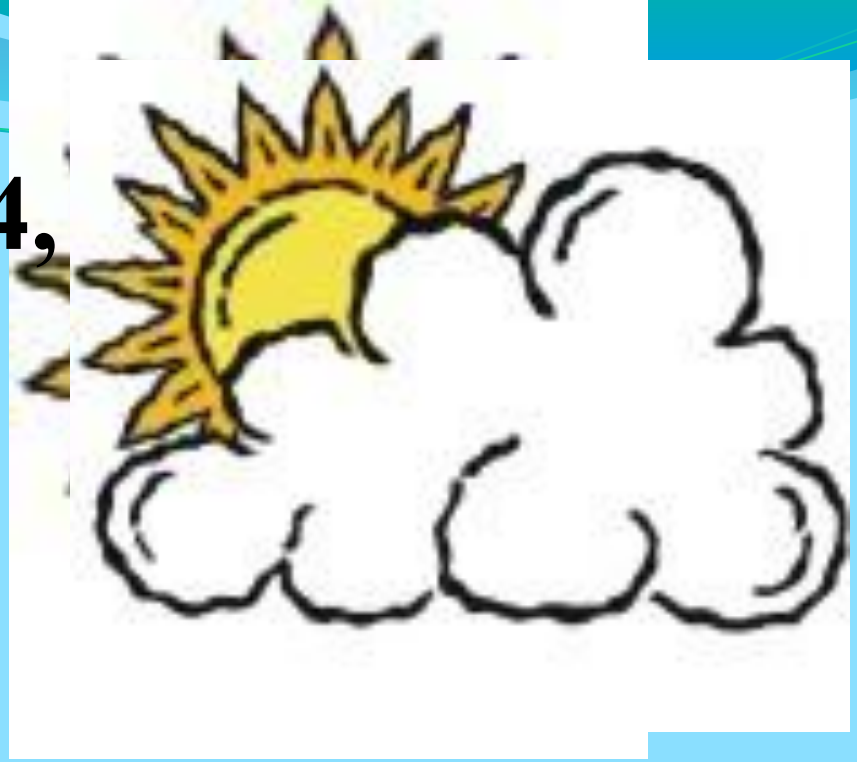

Спасибо за урок!