ОБЪЕМЫ ТЕЛ ВРАЩЕНИЯ

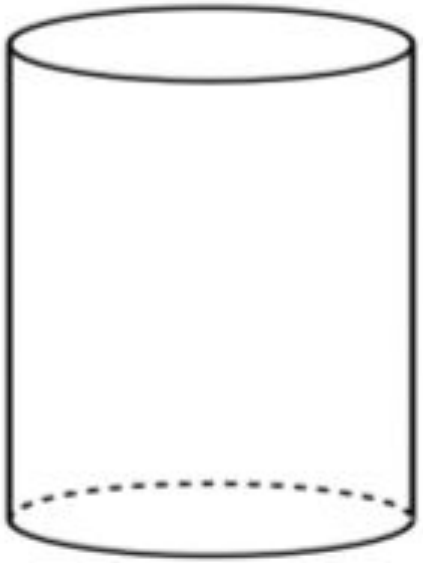

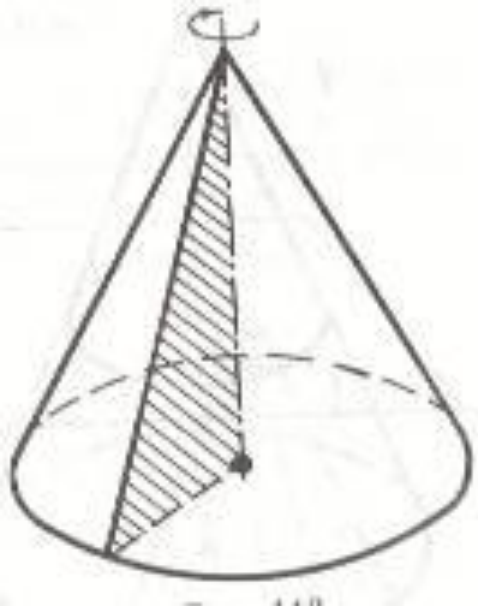

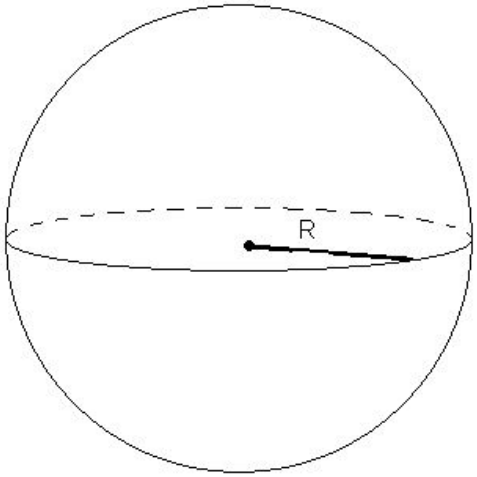
R

Тип заданий: Все • B1 • B2 • B3 • B4 • B5 • B6 • B7 • B8 • B9 • B10 • B11 • B12 • B13 • B14 • B15

Решённость: Все • совсем без ответов • нерешённые • решённые

Задание B10 (5001)

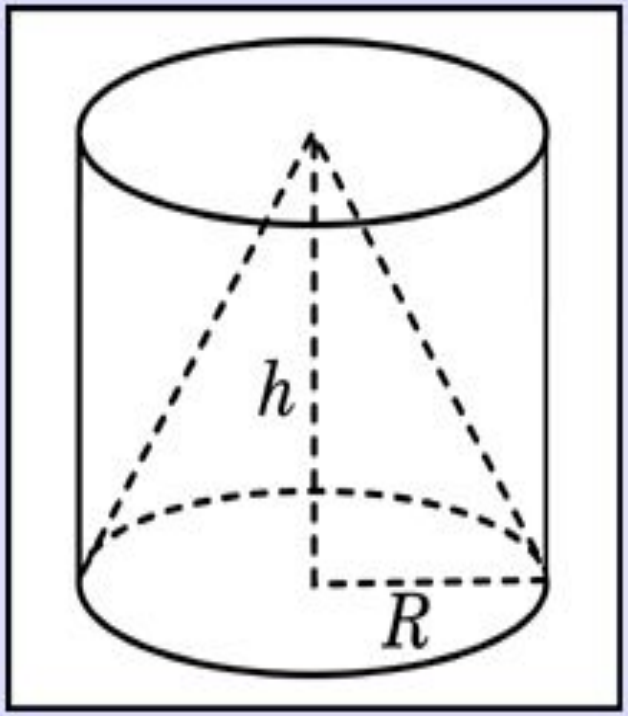

(показов: **3856**, ответов: **928**)

Цилиндр и конус имеют общее основание и общую высоту. Вычислите объем цилиндра, если объем конуса равен 11.

$V_{\text{конуса}}$ - ?

Тема урока:

«Объем конуса»

19.03.15

Проверка домашнего задания

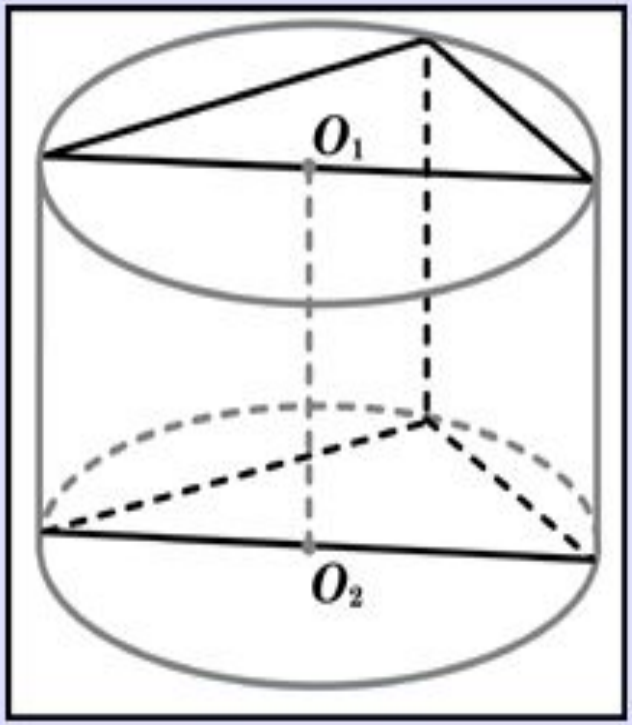

Задание B10 (4963)

(показов: **3812**, ответов: **783**)

В основании прямой призмы лежит прямоугольный треугольник с катетами 4 и 1. Боковые ребра равны $\frac{2}{\pi}$. Найдите объем цилиндра, описанного около этой призмы.

Ответ: 8,5

Объем конуса

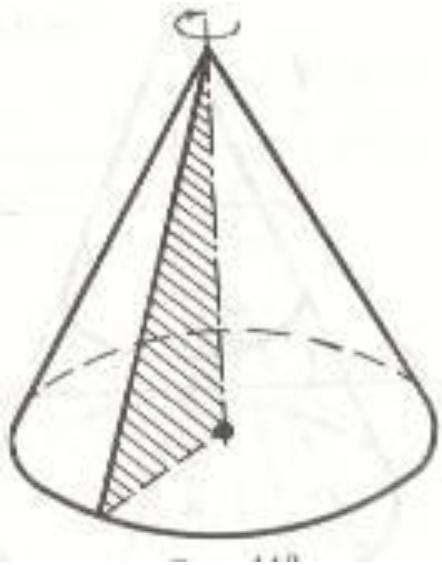

$$V=\frac{1}{3}S_{осн}\ H$$

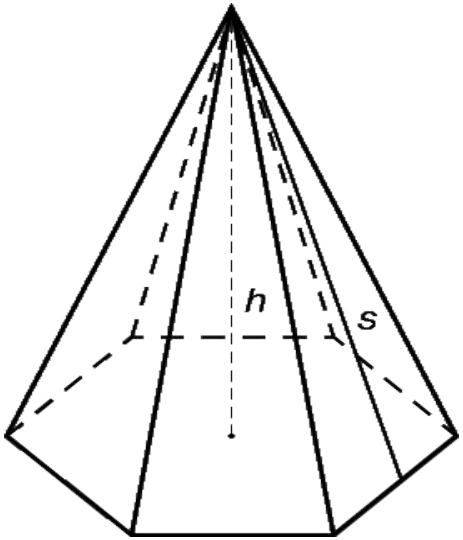

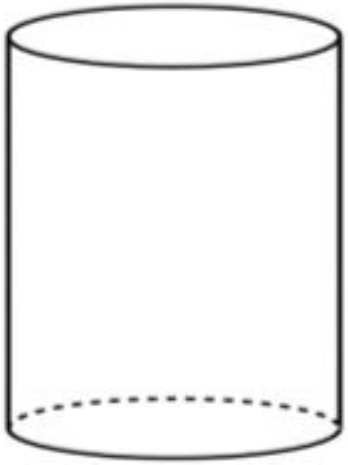

$$V=S_{осн}\ H$$

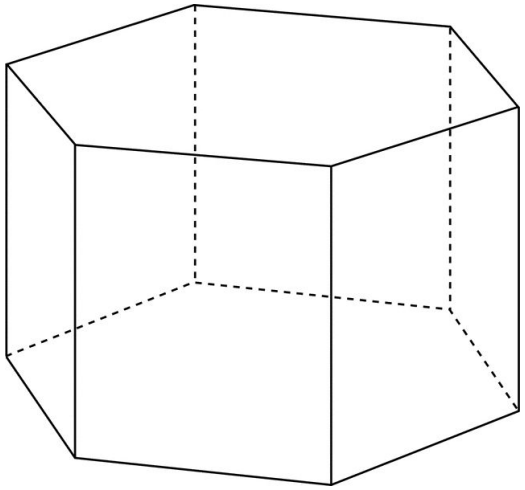

Записать в тетрадь

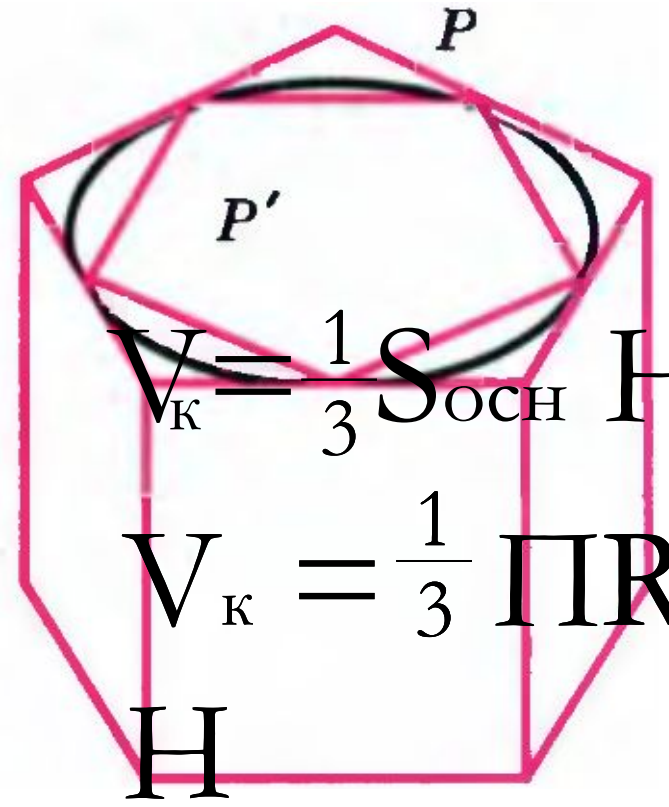

$$V_к = \frac{1}{3} S_{осн} H$$

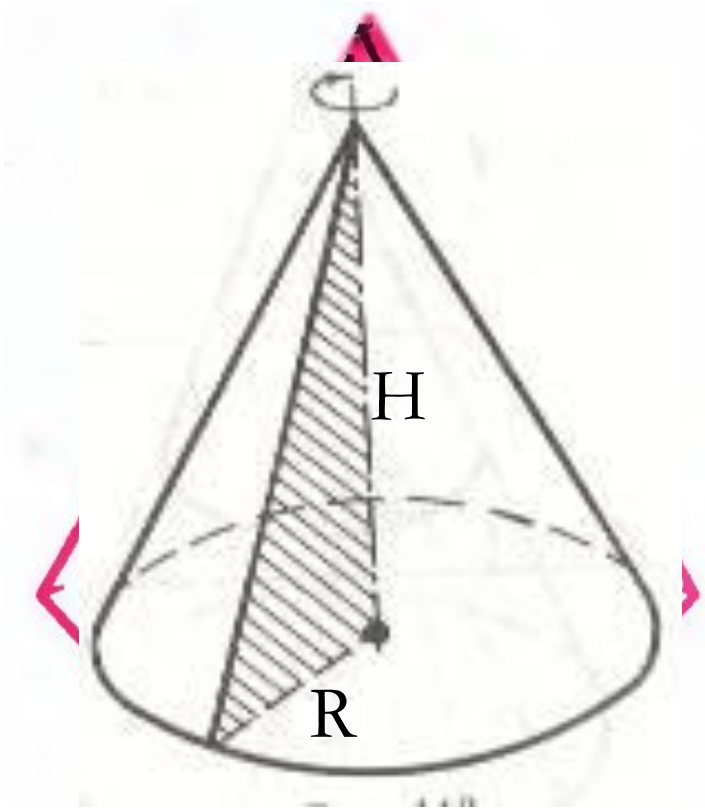

$$V_к = \frac{1}{3} \Pi R^2 H$$

Тип заданий: Все • B1 • B2 • B3 • B4 • B5 • B6 • B7 • B8 • B9 • B10 • B11 • B12 • B13 • B14 • B15

Решённость: Все • совсем без ответов • нерешённые • решённые

Задание B10 (5001)

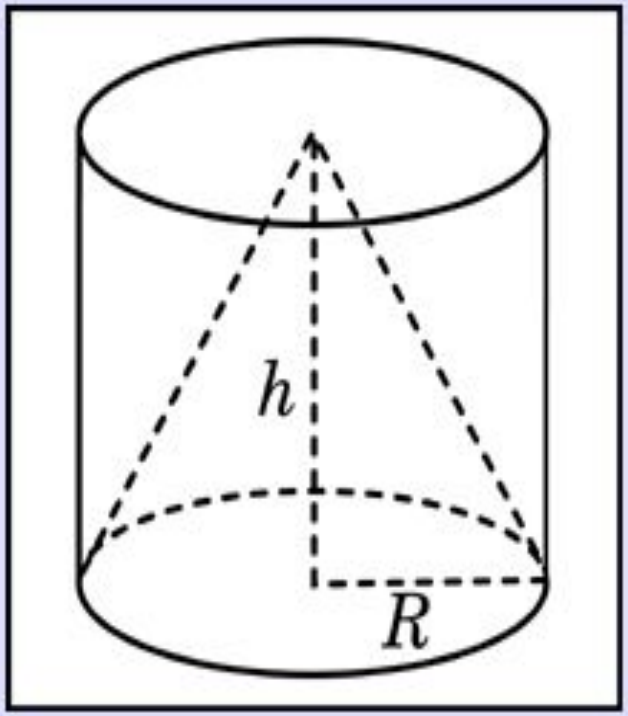

(показов: **3856**, ответов: **928**)

Цилиндр и конус имеют общее основание и общую высоту. Вычислите объем цилиндра, если объем конуса равен 11.

Задание B10 (5021)

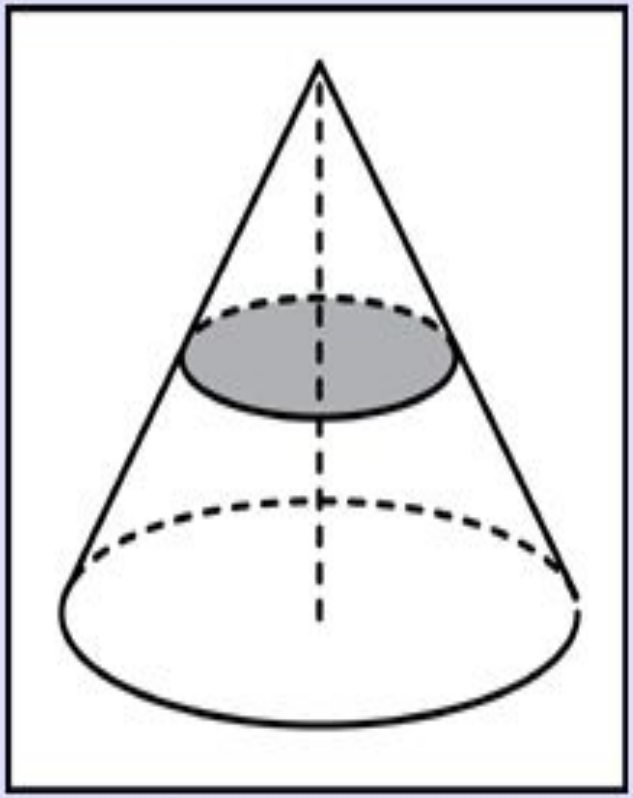

(показов: **3991**, ответов: **921**)

Объем конуса равен 16. Через середину высоты параллельно основанию конуса проведено сечение, которое является основанием меньшего конуса с той же вершиной. Найдите объем меньшего конуса.

Конус в нашей жизни

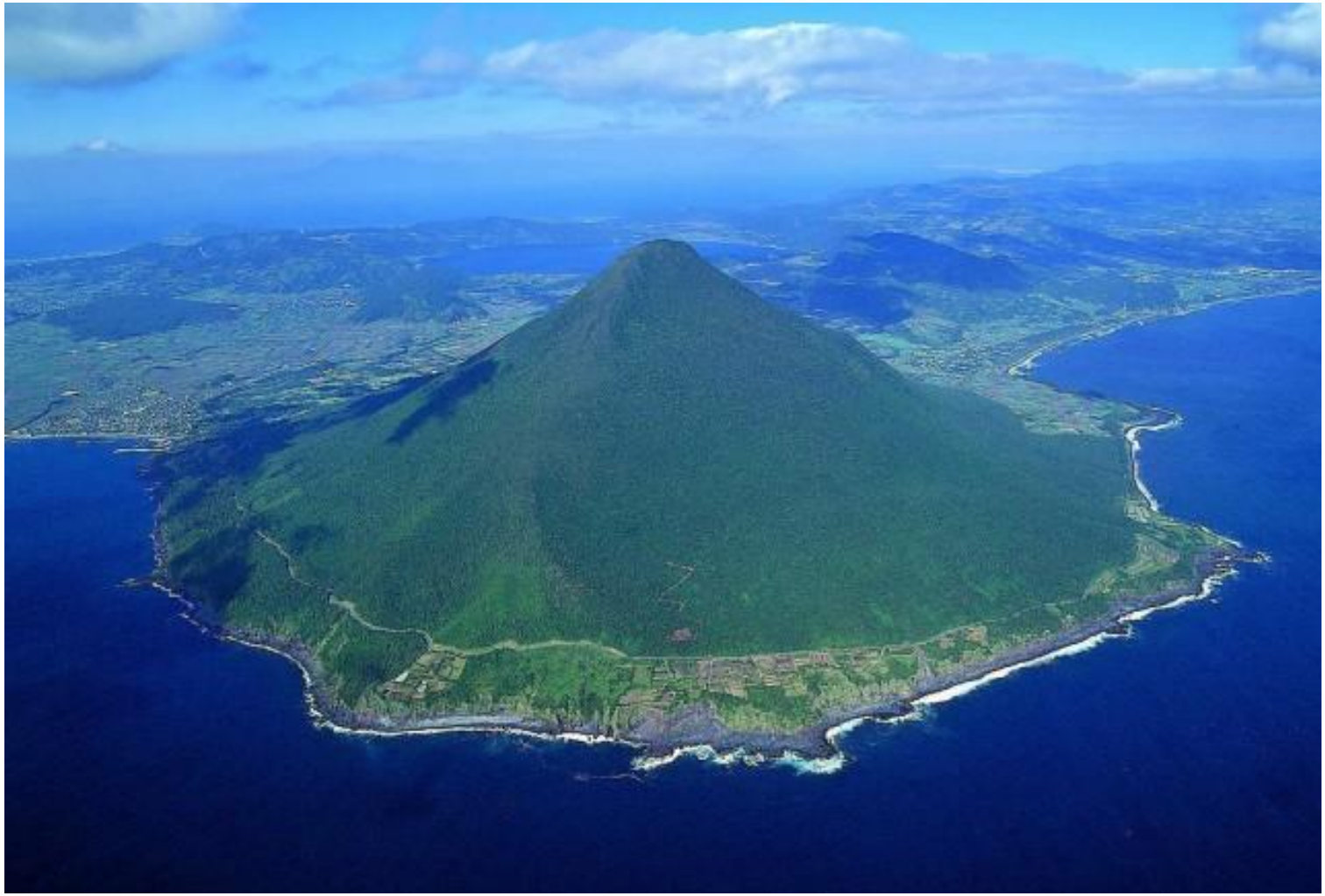

Конус в нашей жизни

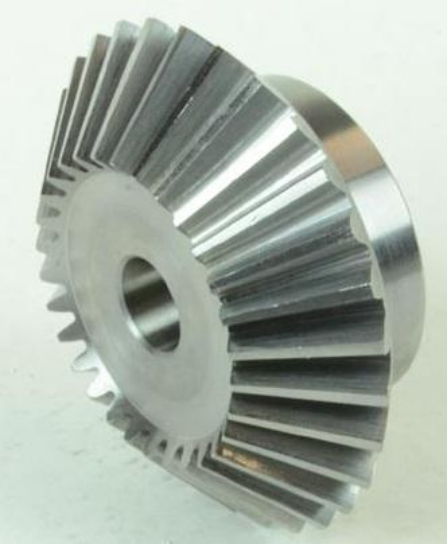

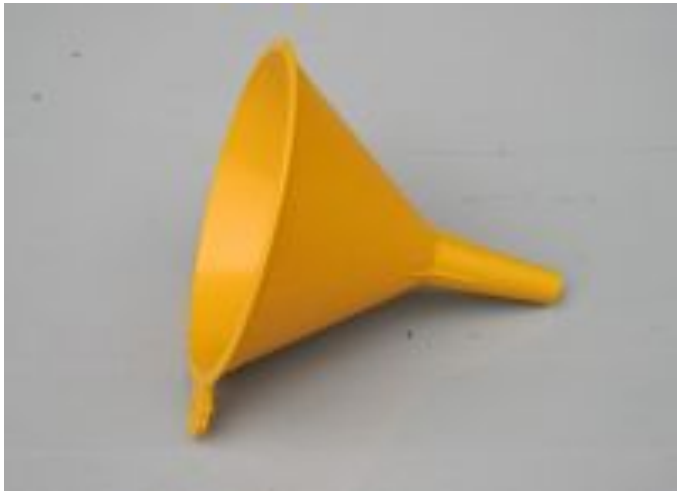

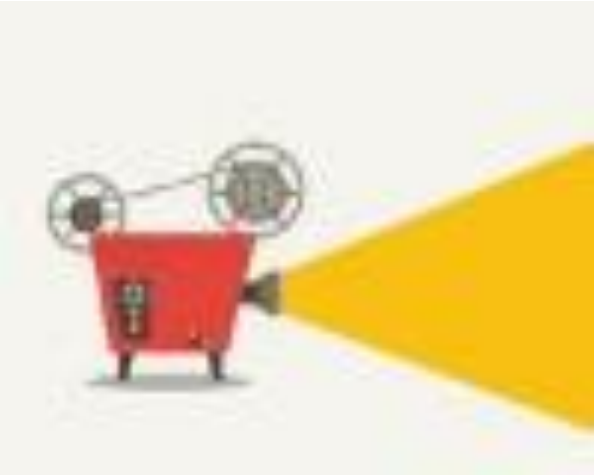

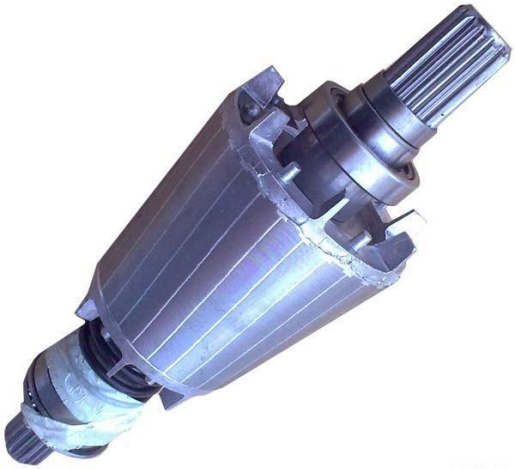

Конус в нашей жизни

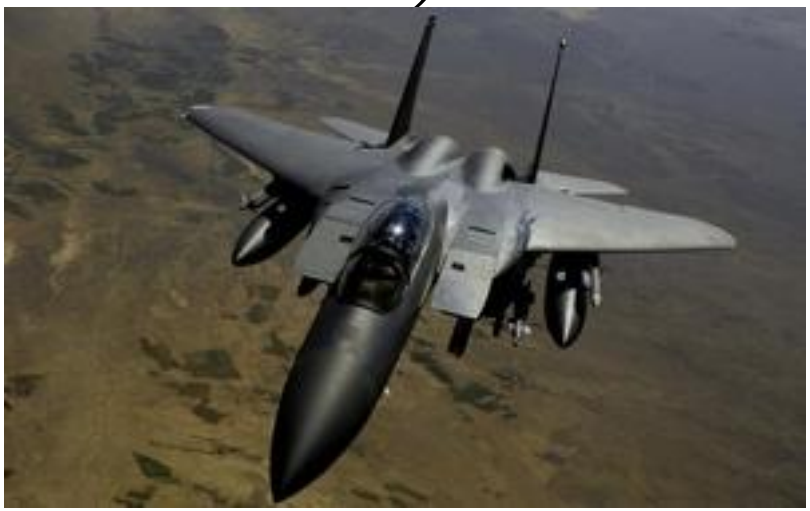

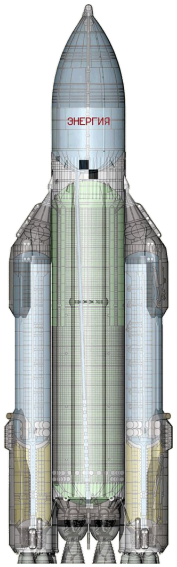

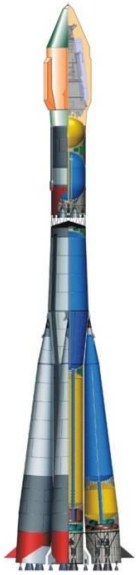

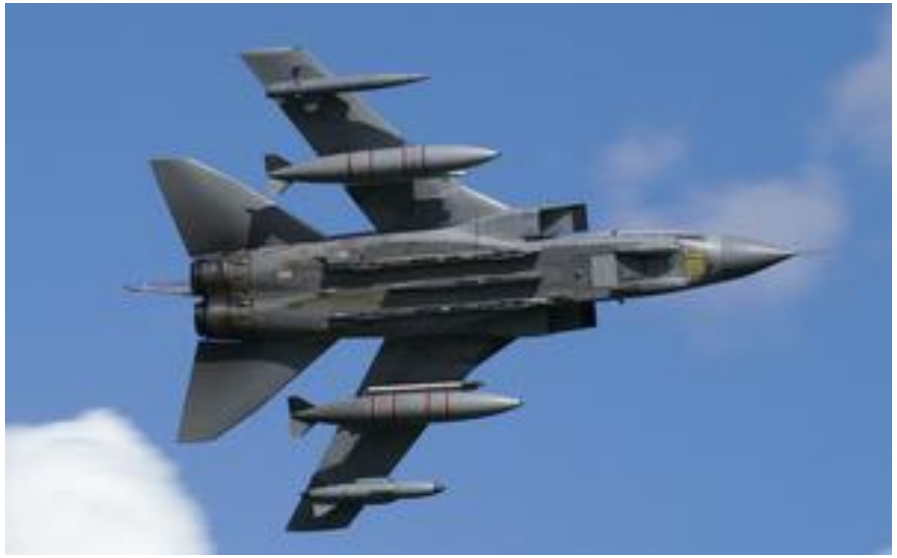

Конус в нашей жизни

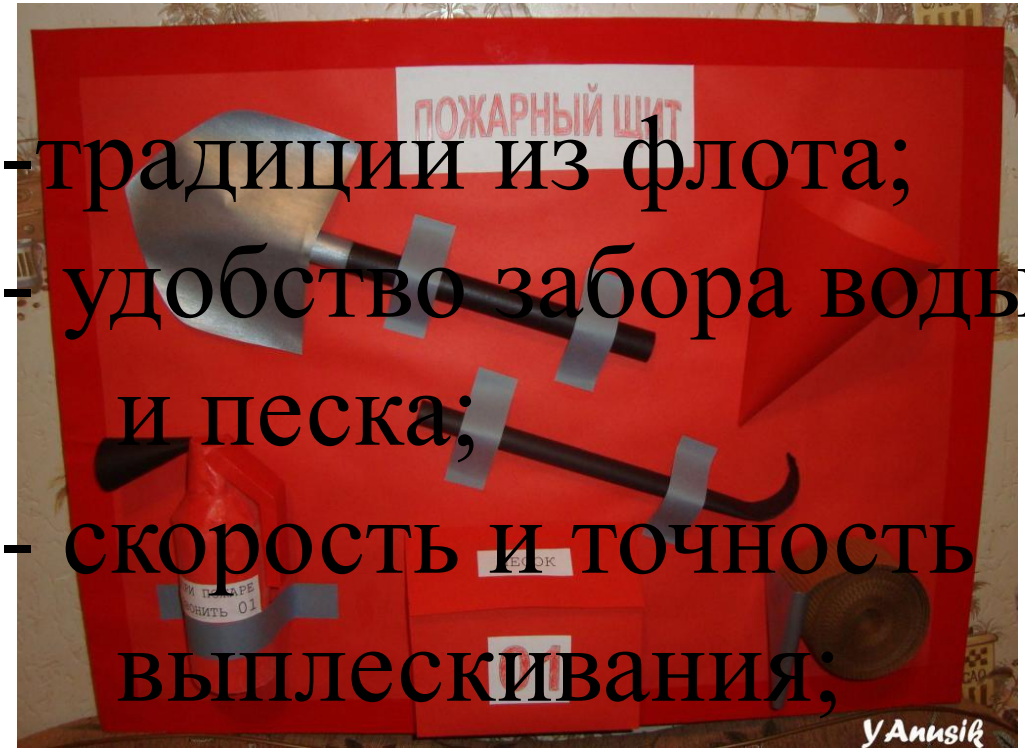

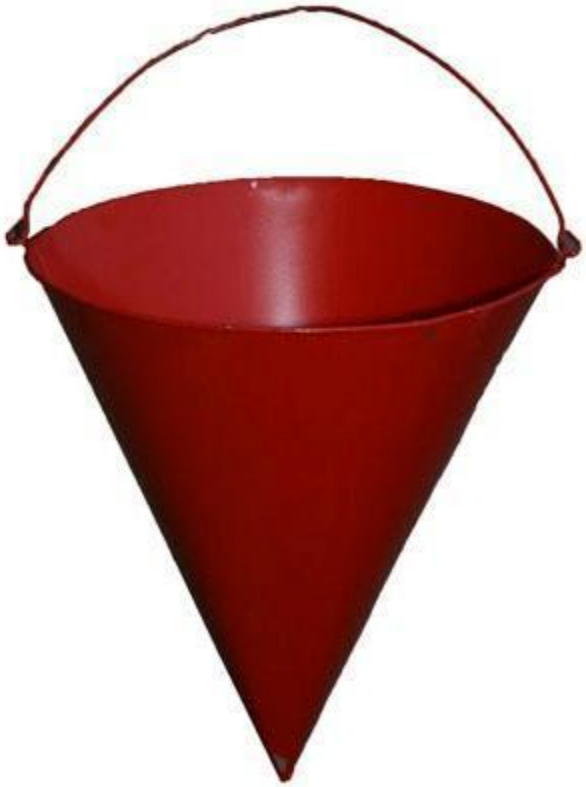

Почему ?

-традиции из флота;

- удобство забора воды и песка;

- скорость и точность выплескивания;

- не стучится о ноги.

Конус в нашей жизни

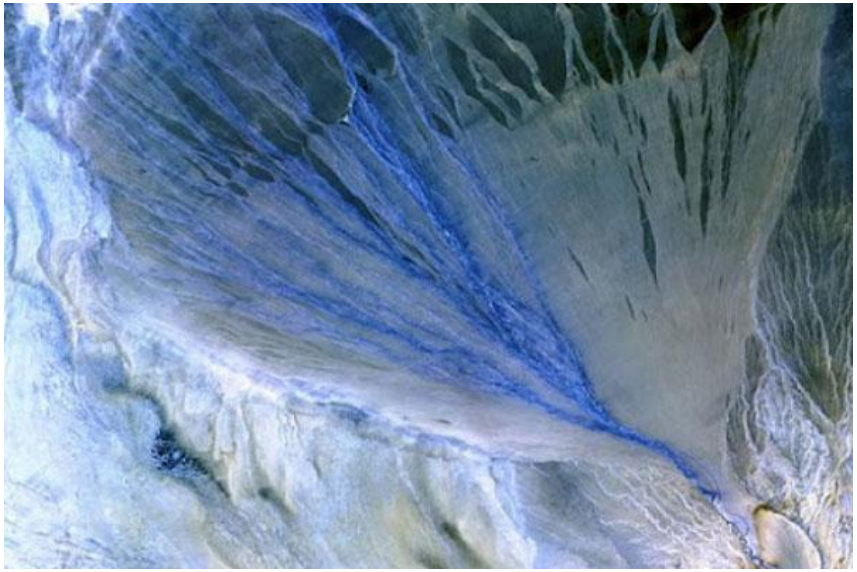

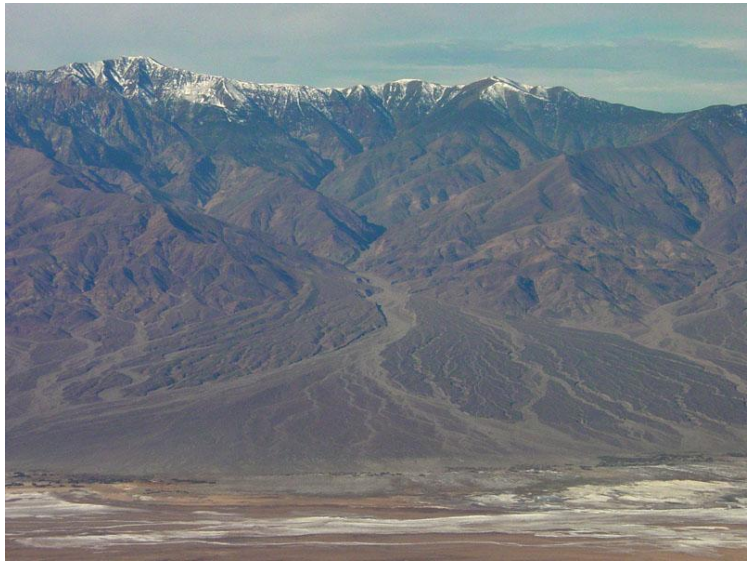

«Конус выноса» – форма рельефа, образованная скоплением обломочных пород.

Конус в нашей жизни

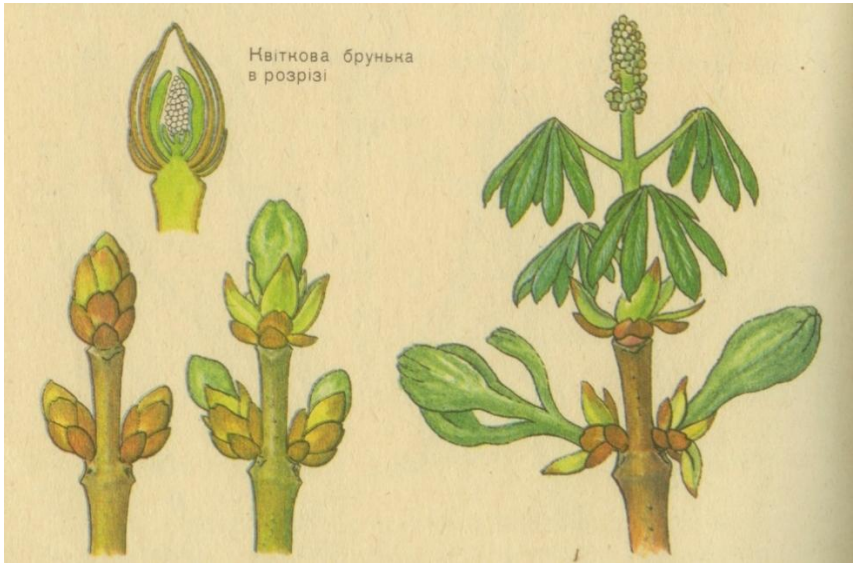

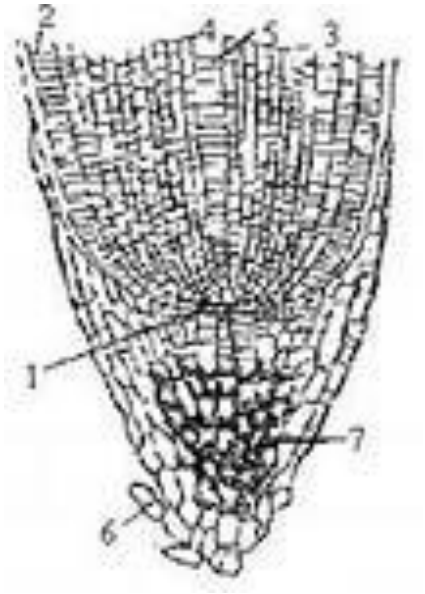

«Конус нарастания» - верхушка побега или корня, состоящая из клеток образовательной ткани.

Конус в нашей жизни

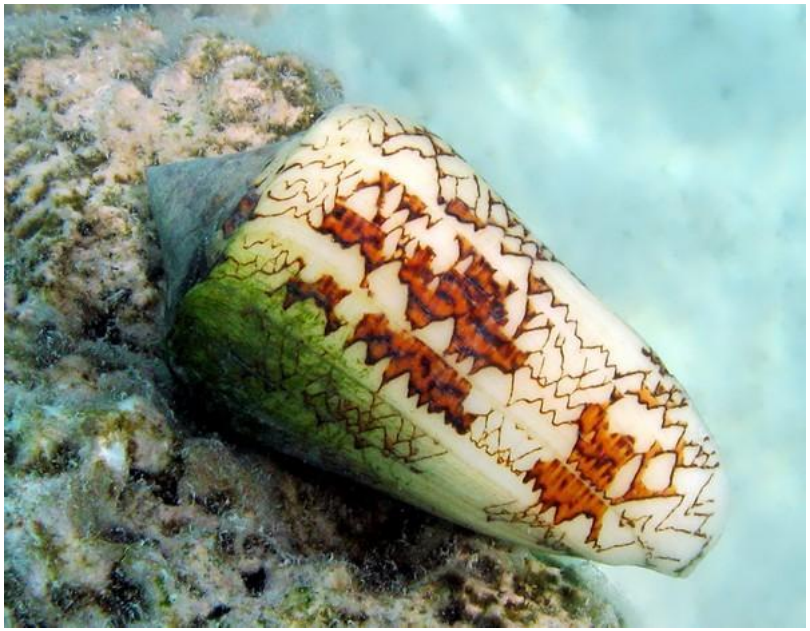

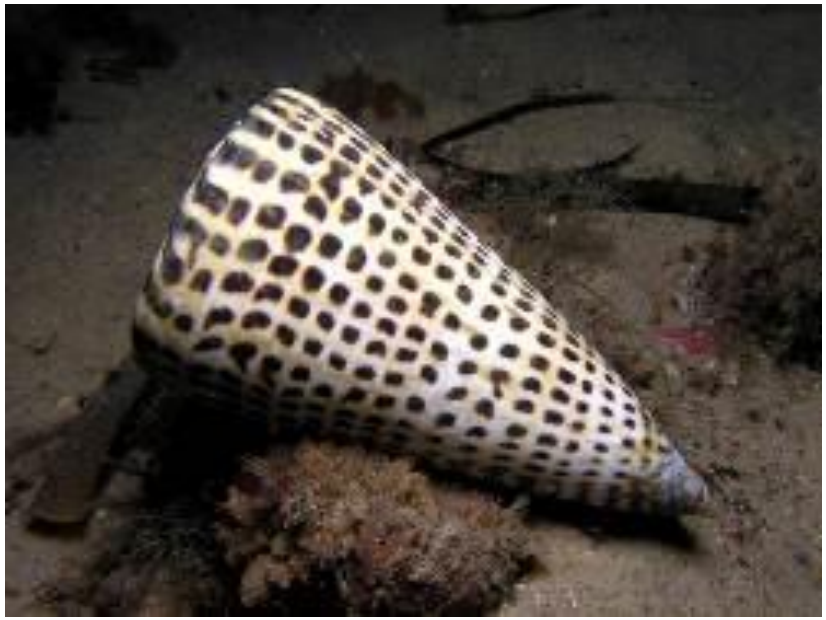

«Конус» - семейство морских моллюсков

Конус в нашей жизни

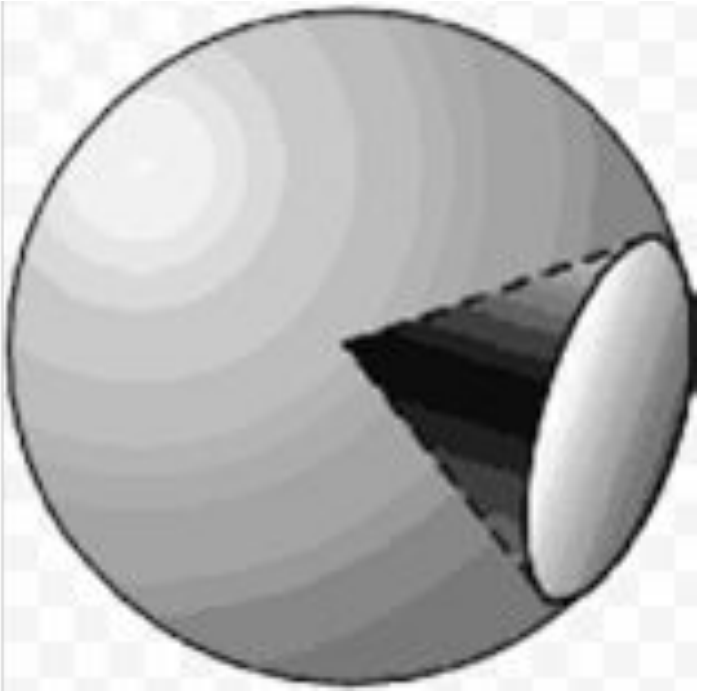

«Телесный угол» - конусообразный угол, вырезанный в шаре.

Конус в нашей жизни

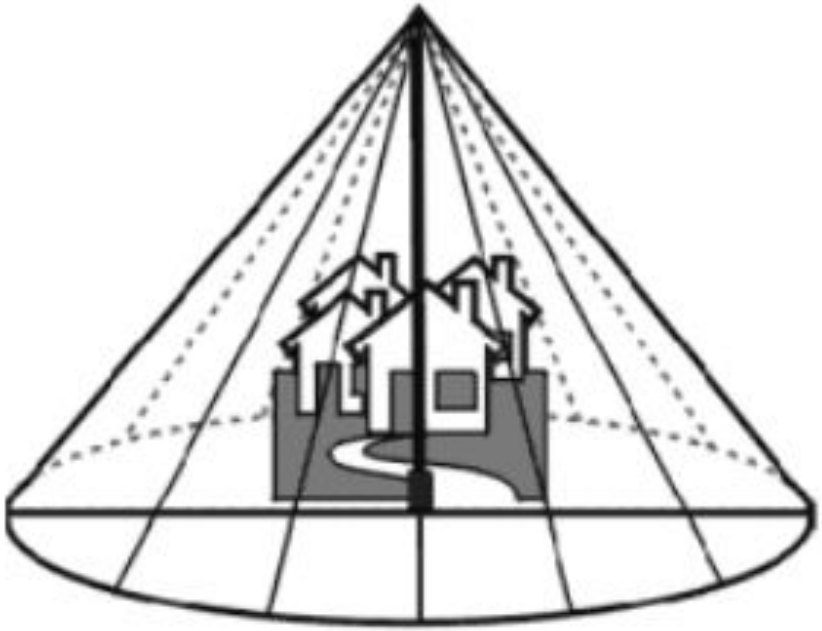

«Конус безопасности»

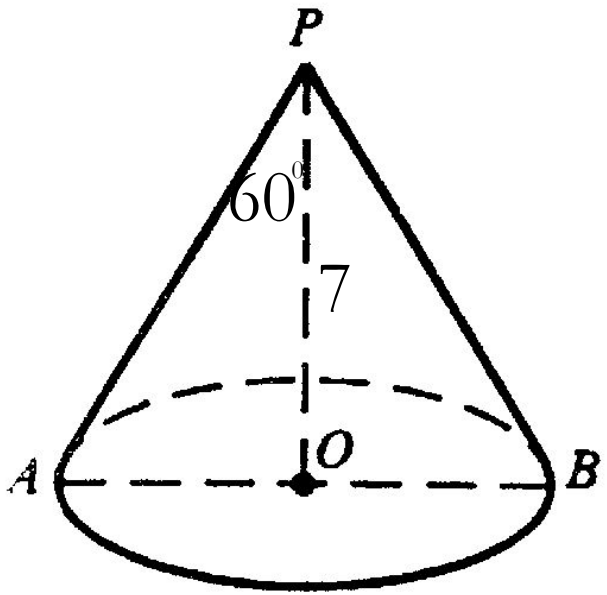
P
60°
7
A
O
B

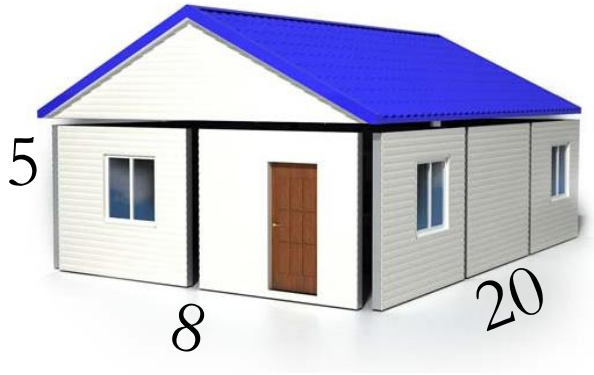
5
8
20

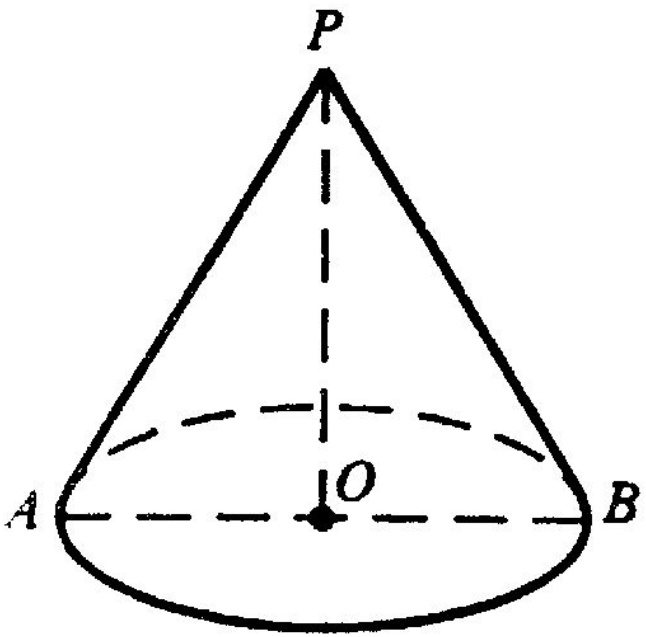

$$V_k = \frac{1}{3} S_{осн} H$$

Задание на дом

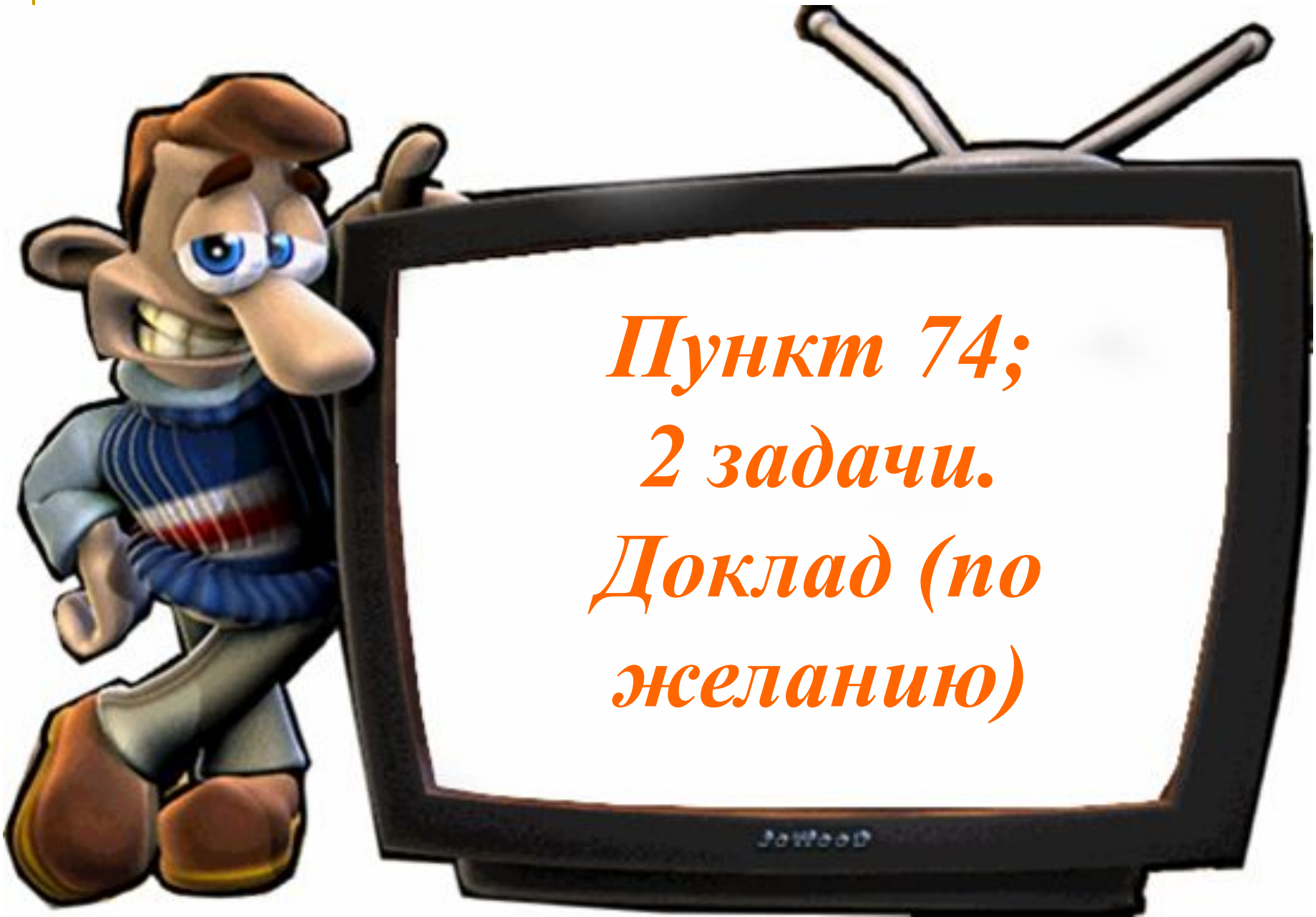

Пункт 74;
2 задачи.
Доклад (по желанию)

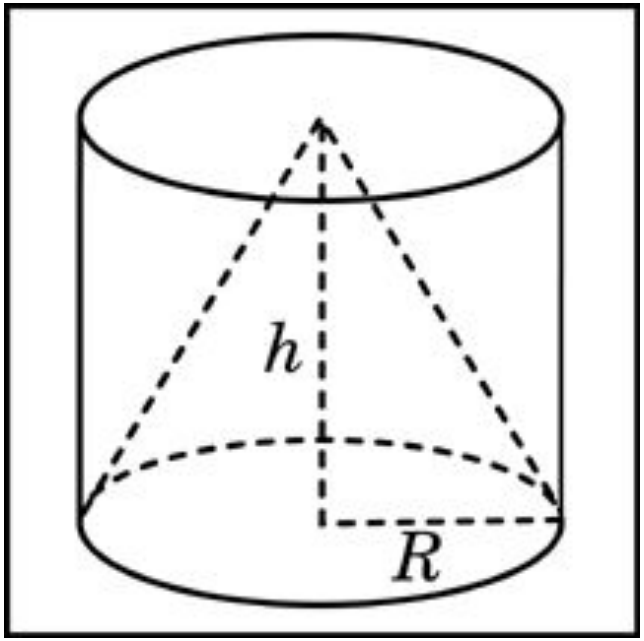

Задание B10 (4997)

Цилиндр и конус имеют общее основание и общую высоту. Вычислите объем цилиндра, если объем конуса равен 14.

1 Λ

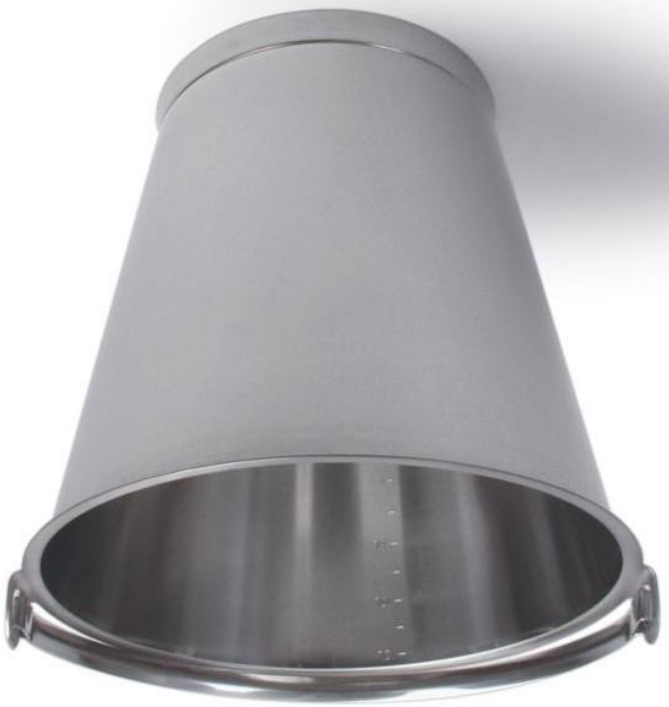