Цели:

- Создать условия для успешного овладения каждым учеником формулы площади параллелограмма, формирования умений и навыков применения этой формулы.
- Развивать устную речь, учить анализировать, сравнивать, строить аналоги, выстраивать алгоритмы.
- Воспитывать трудолюбие, усердие, сообразительность, честность, аккуратность.

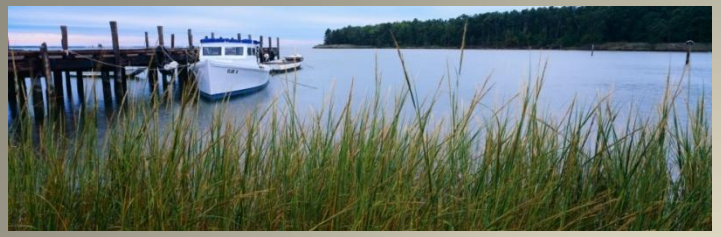
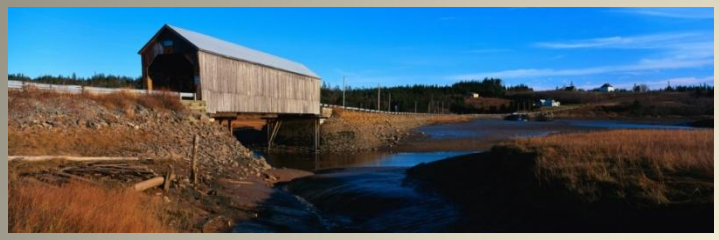
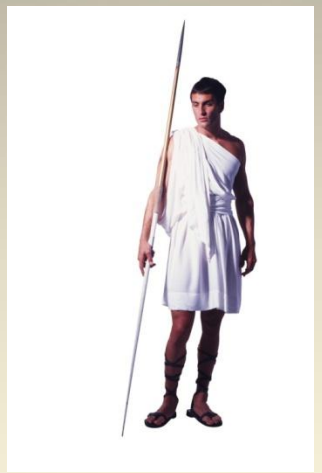
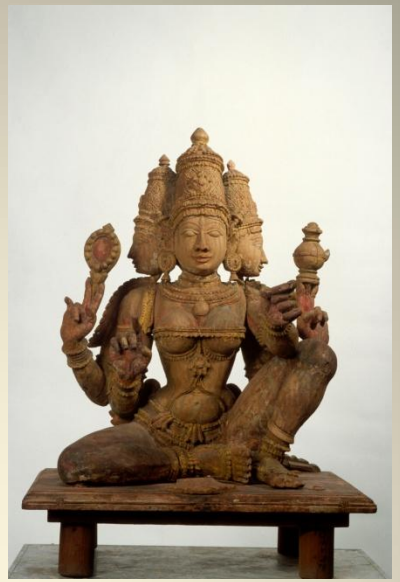
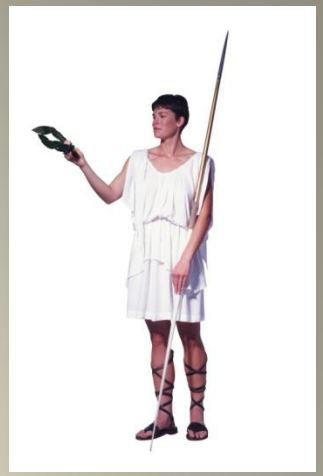
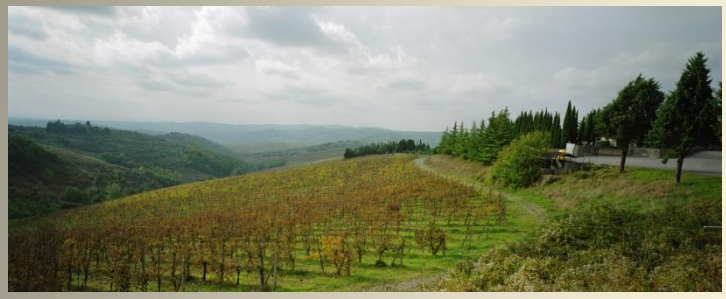
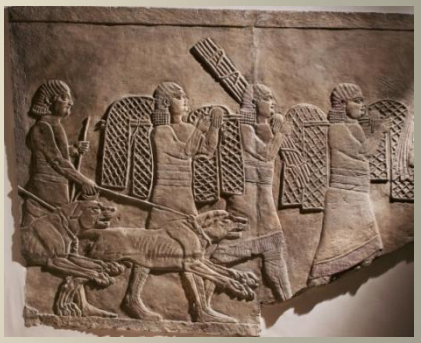
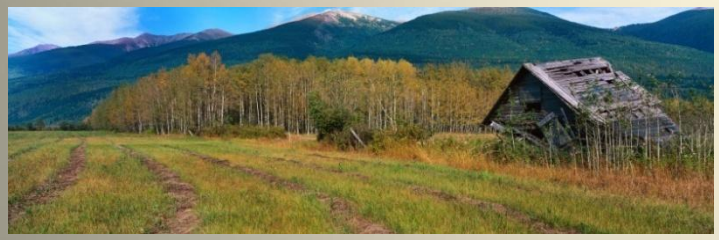
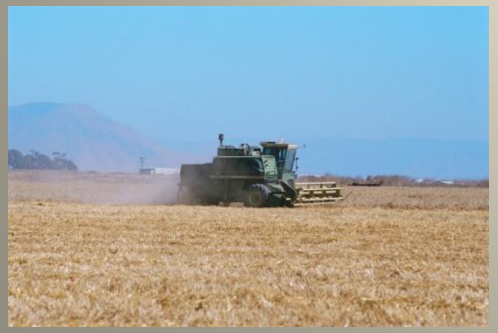
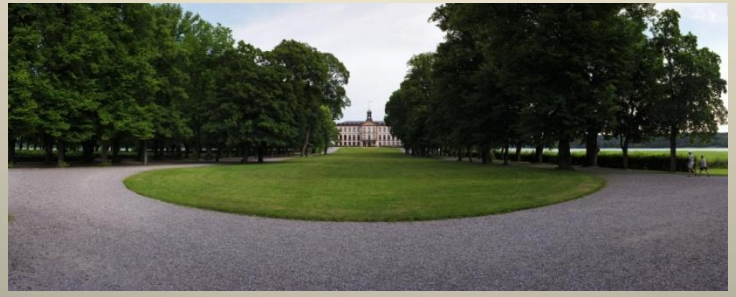
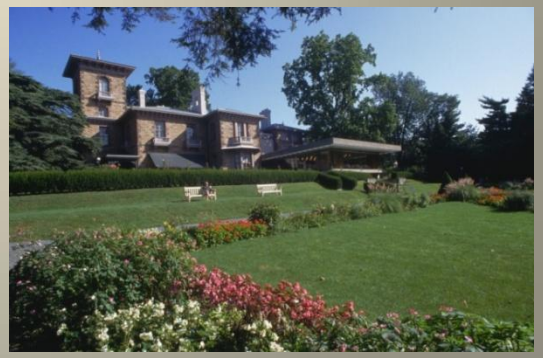

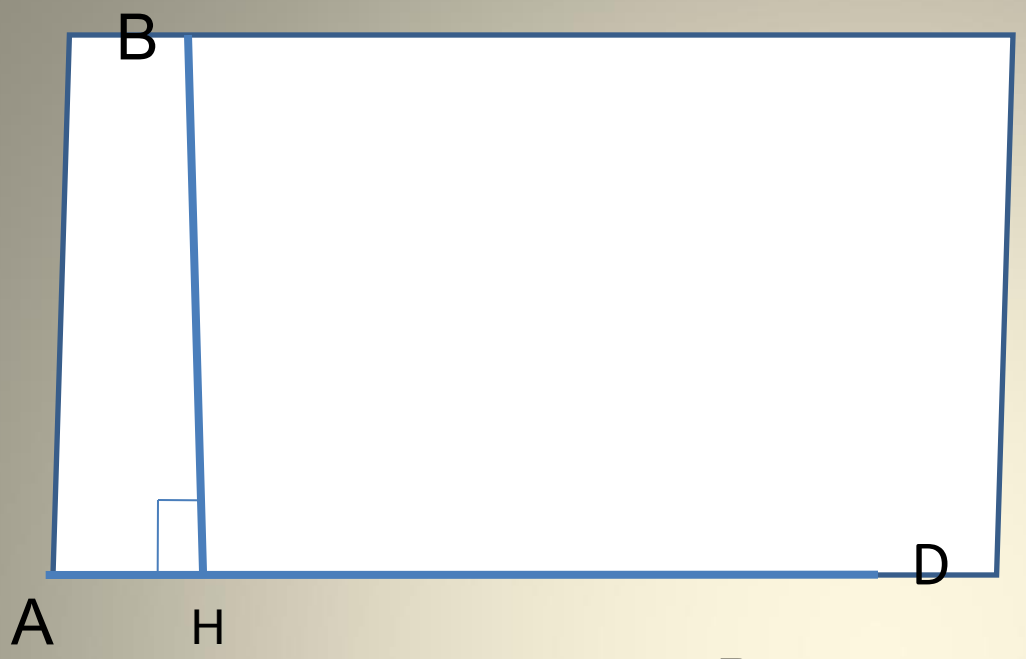
B
C
D
A
H

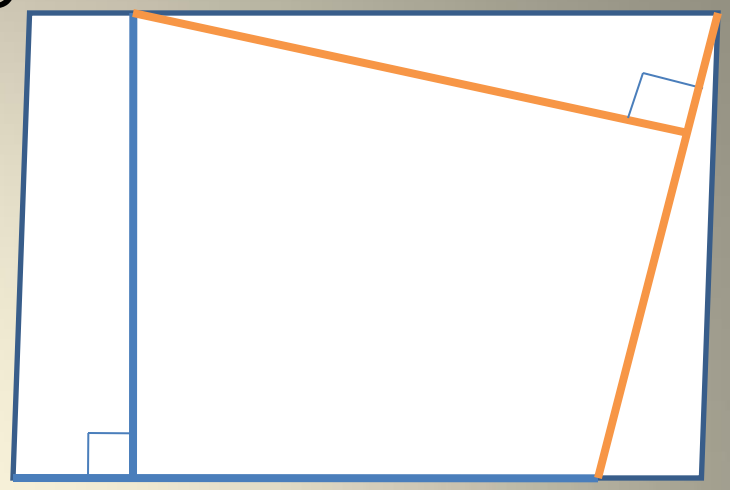

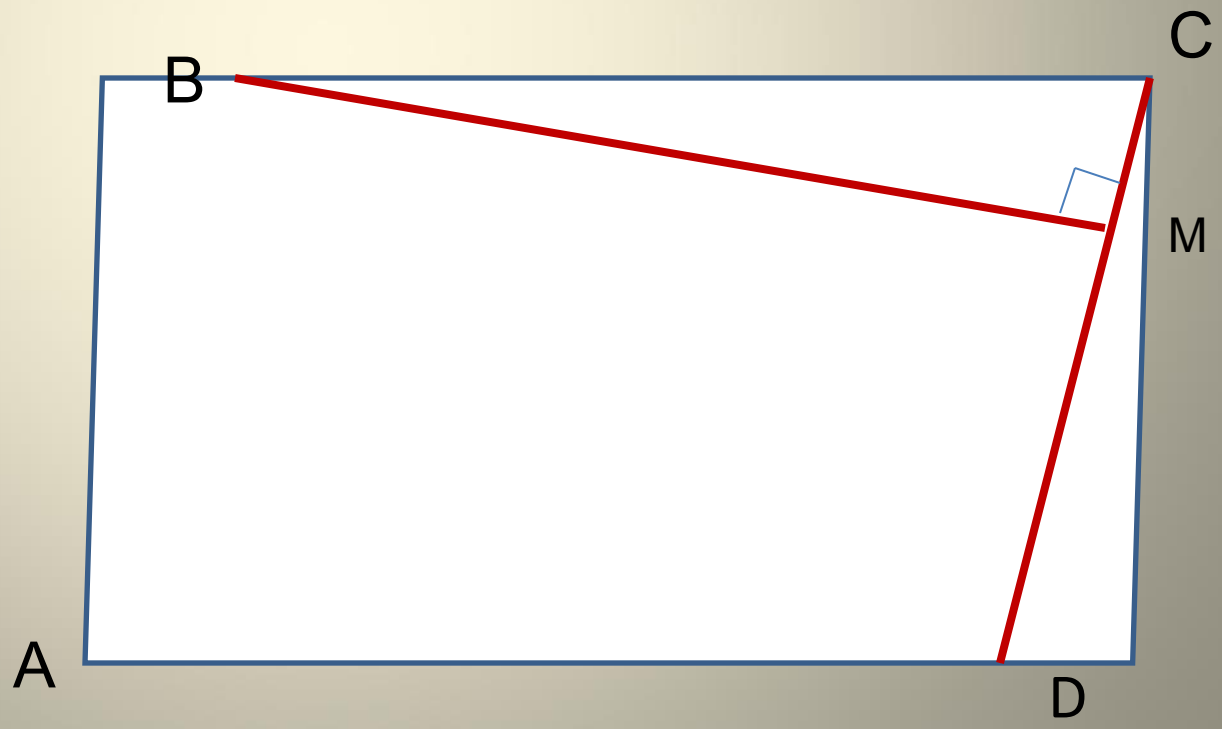
B
C
M
A
D

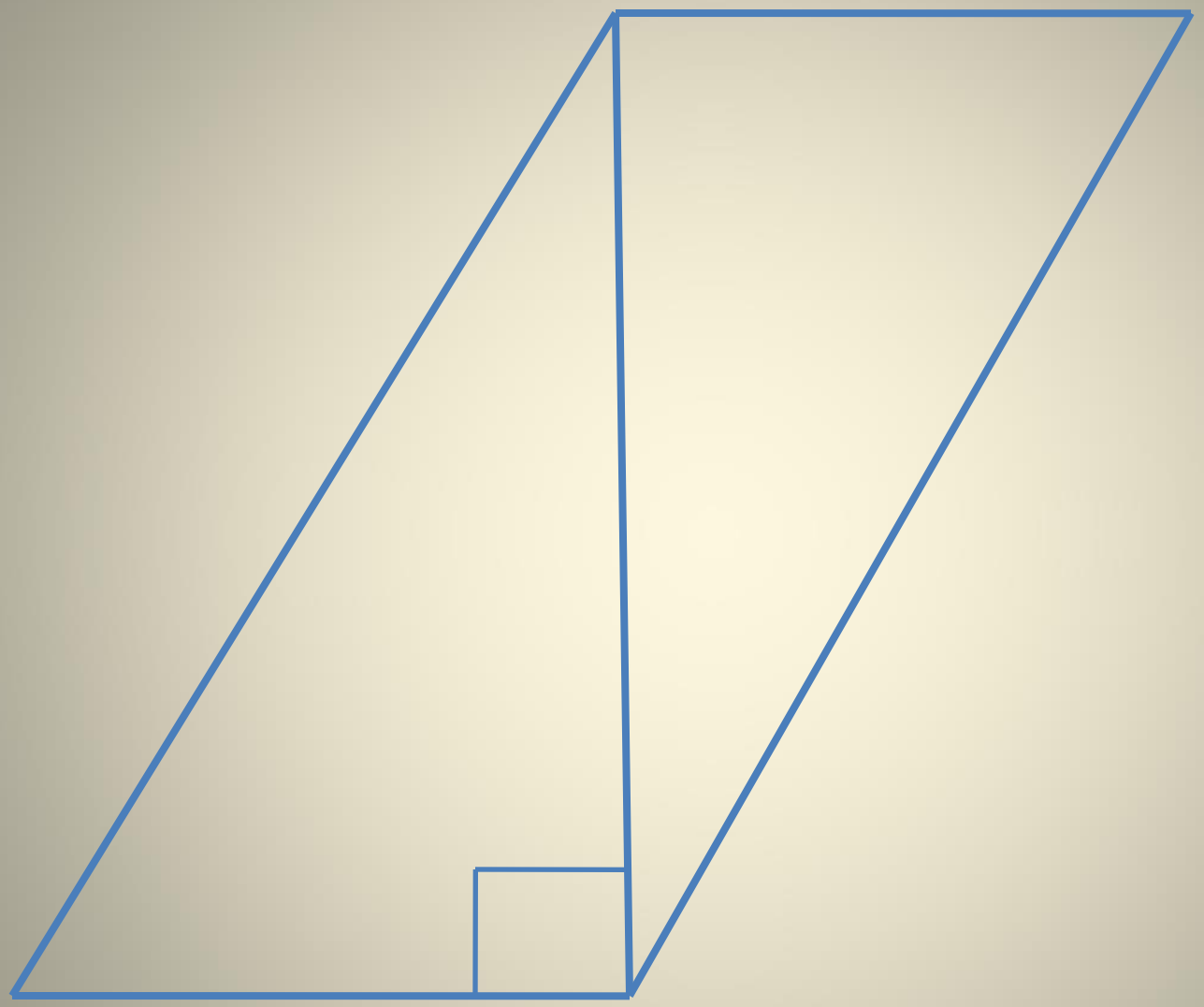

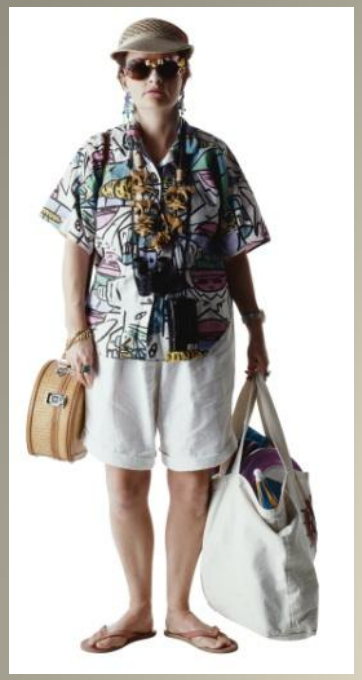

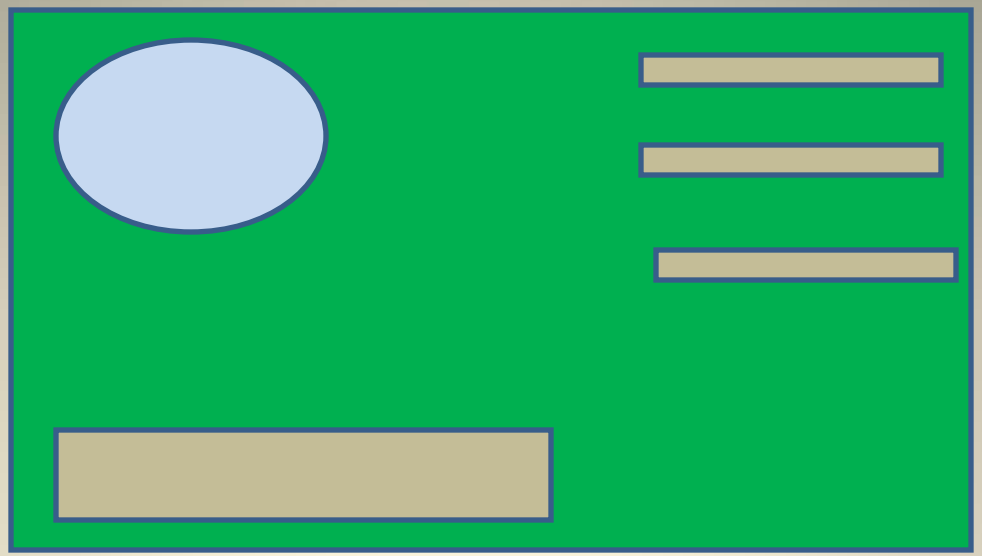

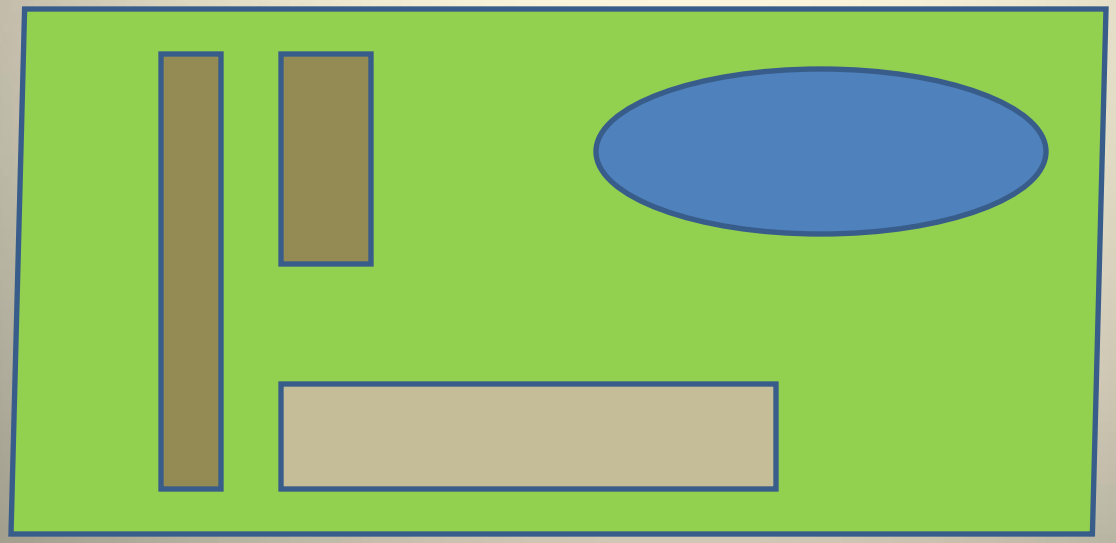

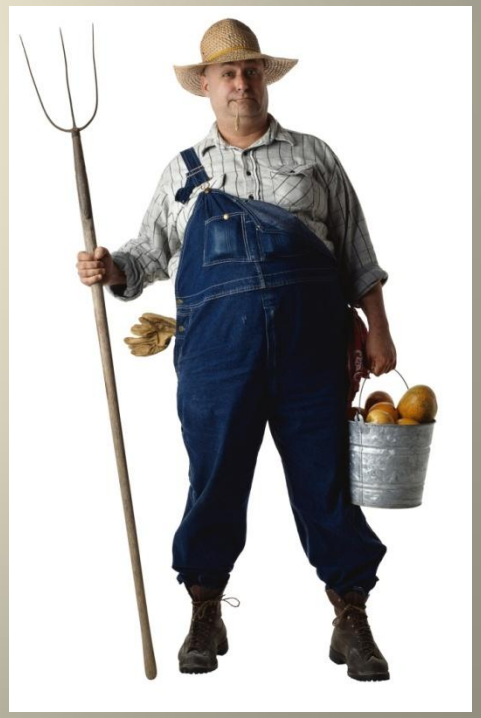

Найдите углы параллелограмма, если его площадь равна 20 см^2, а высота, проведенная из вершины тупого угла, делит одну из сторон на отрезки 2 см и 8 см, считая от вершины острого угла.

Литература:

- Геометрия 7-9 класс Л.С.Атанасян и др.М.:Просвещение 2008г.
- Дидактические материалы 7 класс Зив
- Интернет ресурсы:
- http://www.posternazakaz.ru/shop/category/549/82/
- http://files.school-collection.edu.ru/dlrstore/86809be0-0927-11dc-a9bd-ddc28aa48d0a/word.html
- http://files.school-collection.edu.ru/dlrstore/7ae1d99b-0a01-01b2-01e2-fe5db5fb3bbd/%5BG79_06-02-051%5D_%5BPS_044%5D.swf
- http://files.school-collection.edu.ru/dlrstore/7ae20cb9-0a01-01b2-0108-0f3cc720c210/index_listing.html