Презентация по теме «Смежные углы»

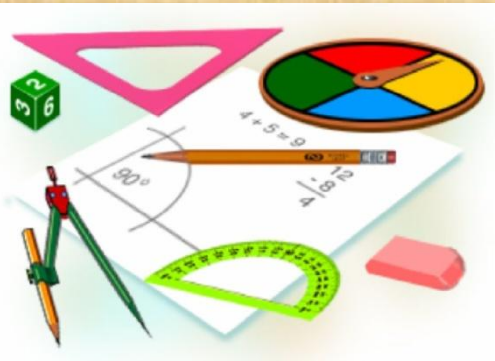

ГБОУ СОШ № 79
Калининский район
Учитель математики
Сандецкая Л. Е.

Цел
и

-ввести понятие смежных углов;

- рассмотреть свойство смежных углов;

-показать, как применяется понятие смежных углов при решении задач

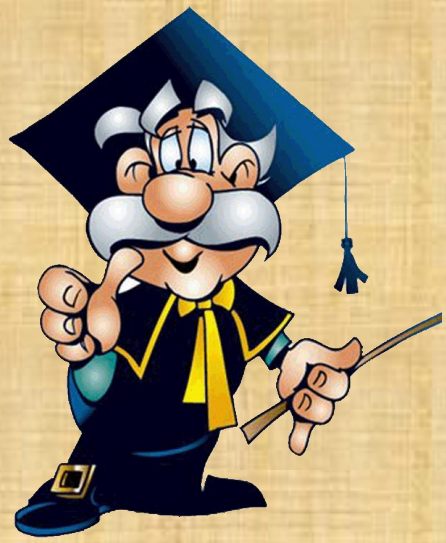

Определение

Два угла, у которых одна сторона общая,
а две другие являются продолжениями одна другой, называются ***смежными***.

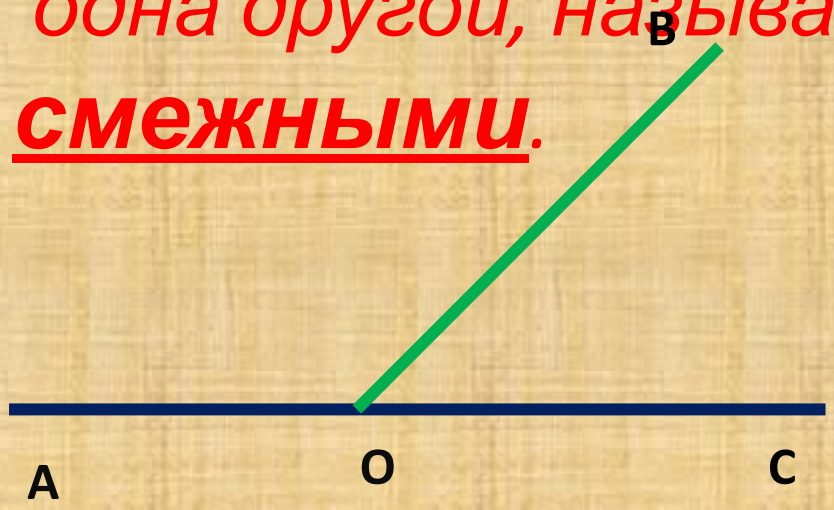

∠AOB и ∠BOC смежные

Сторона BO- общая

Сторона OC является продолжением стороны AO

Свойство смежных углов

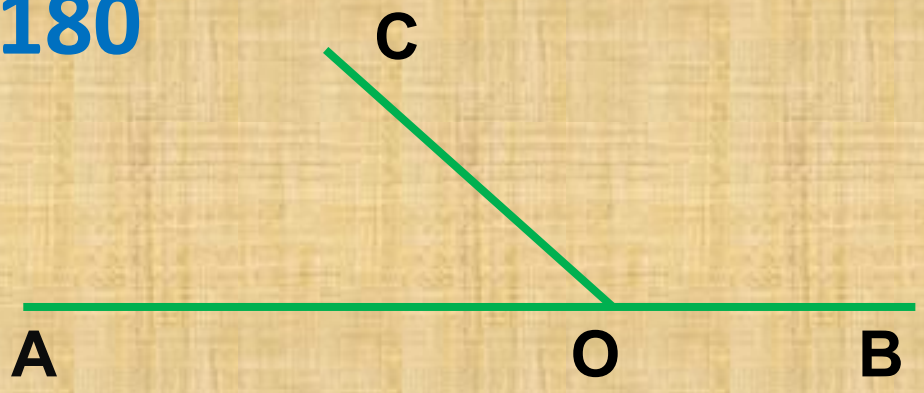

Сумма смежных углов равна° 180

∠AOC + ∠BOC = ∠AOB=18°0

Назовите смежные углы

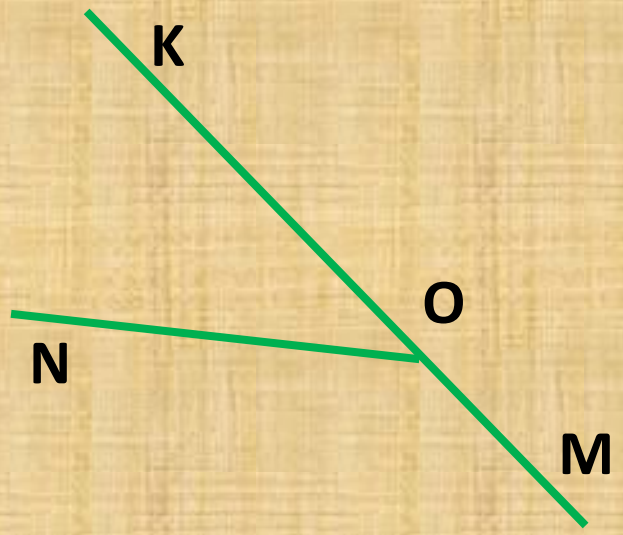

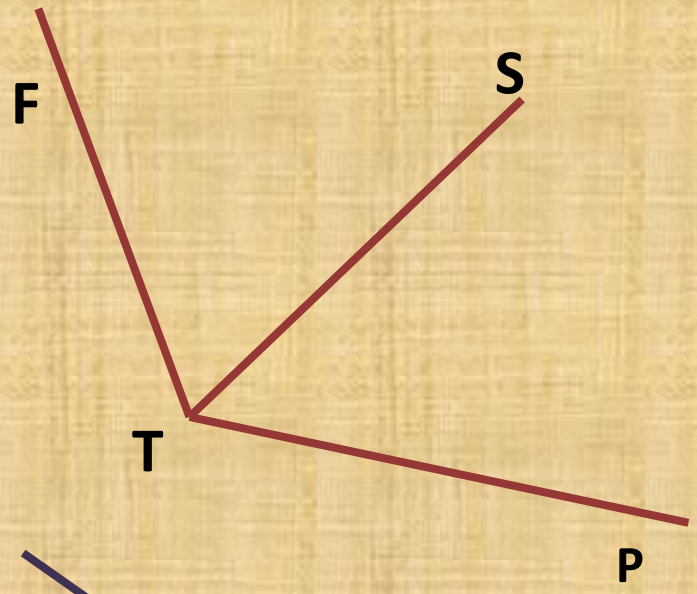

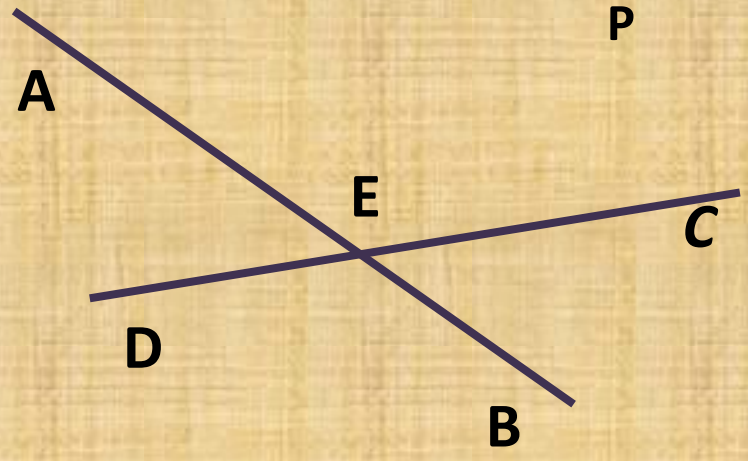

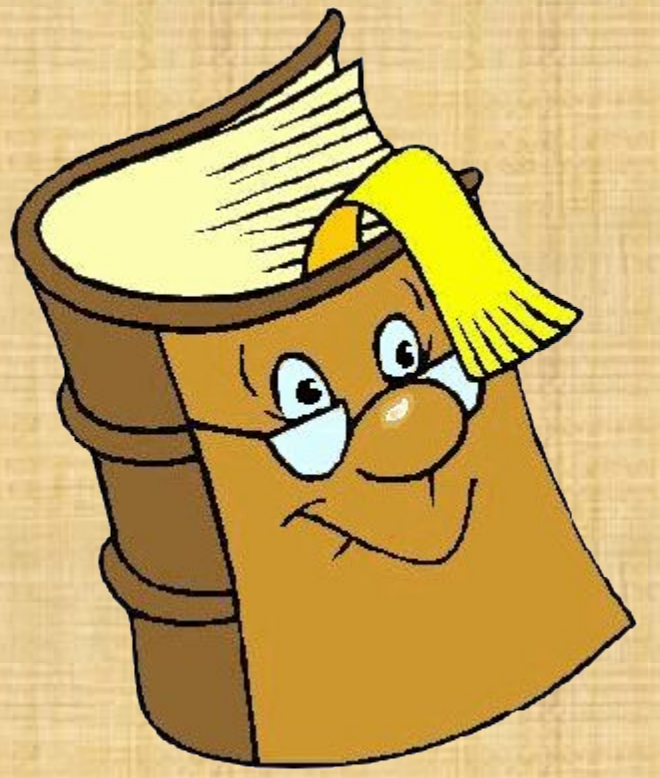

Решить задачи № 55, 58(а),
59, 61(б)
(учебник с. 24)