ТЕМА УРОКА: «НАХОЖДЕНИЕ ПЛОЩАДИ ФИГУР И ОБЪЕМОВ ТЕЛ».

ПРОВЕРКА ЗНАНИЙ ФОРМУЛ

1. Формула площади прямоугольника
2. Формула площади квадрата
3. Формула периметра прямоугольника
4. Формула объема прямоугольного параллелепипеда

1. $S = a*b$
2. $S = a*a=a^2$
3. $P = (a+b)*2$
4. $V=a*b*c$

1. Найдите площадь квадрата со стороной 8 см.
2. Вычислите площадь прямоугольника со сторонами 12 см и 6 см.
3. Сколько литров налито в аквариум, если его измерения 10 дм, 5 дм, 12 дм?
4. Сколько в одном метре сантиметров?
5. Сколько в 1 $м^2$ $см^2$?

1. $S_{\square} = 8^2 = 64 см^2$

2. $S_{\square} = 12*6=72 см^2$

3. $V=10*5*12=600 дм^3$

4. 1м=100 см

5. $1м^2 = 10.000 см^2$

Схема учебного кабинета

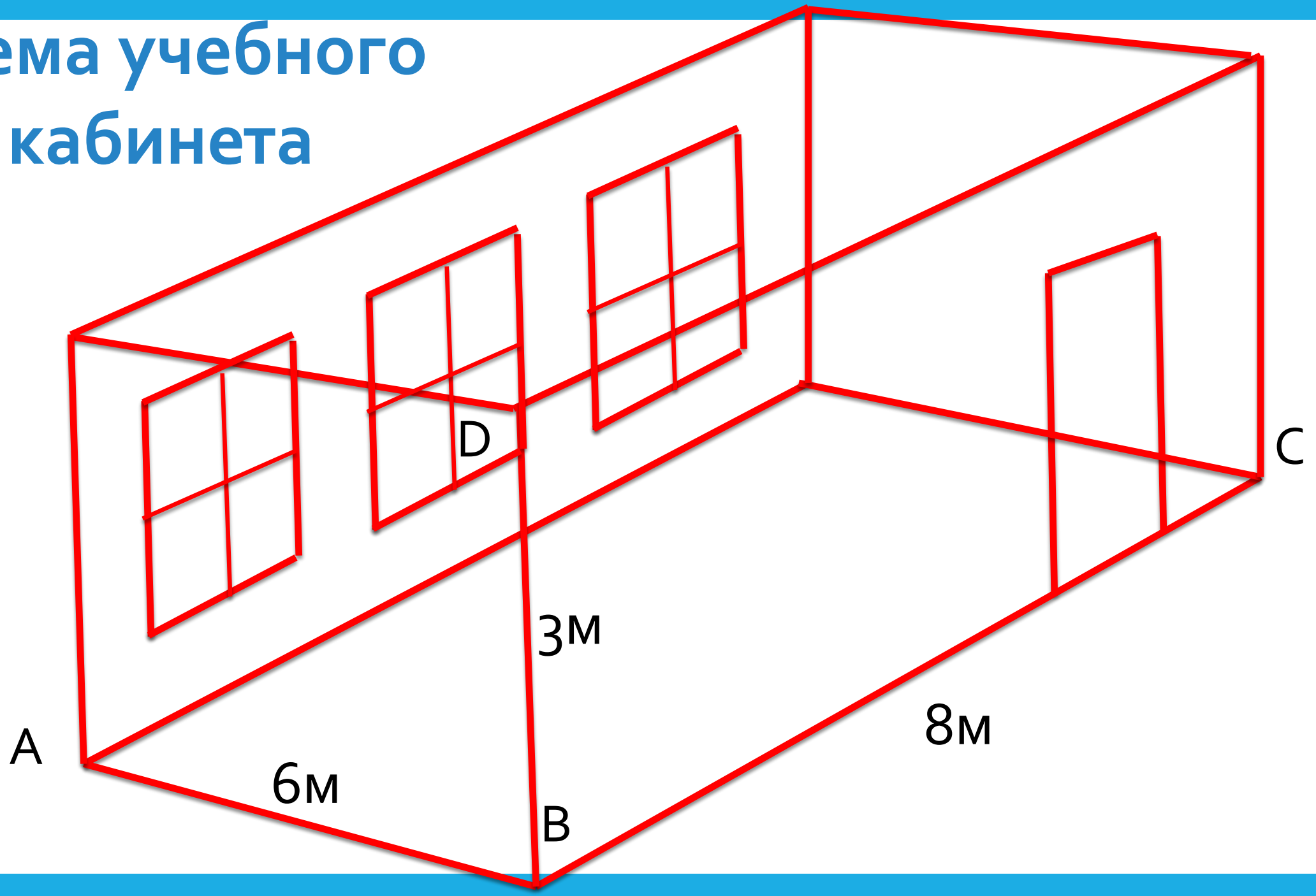

1.Расчет площади потолка

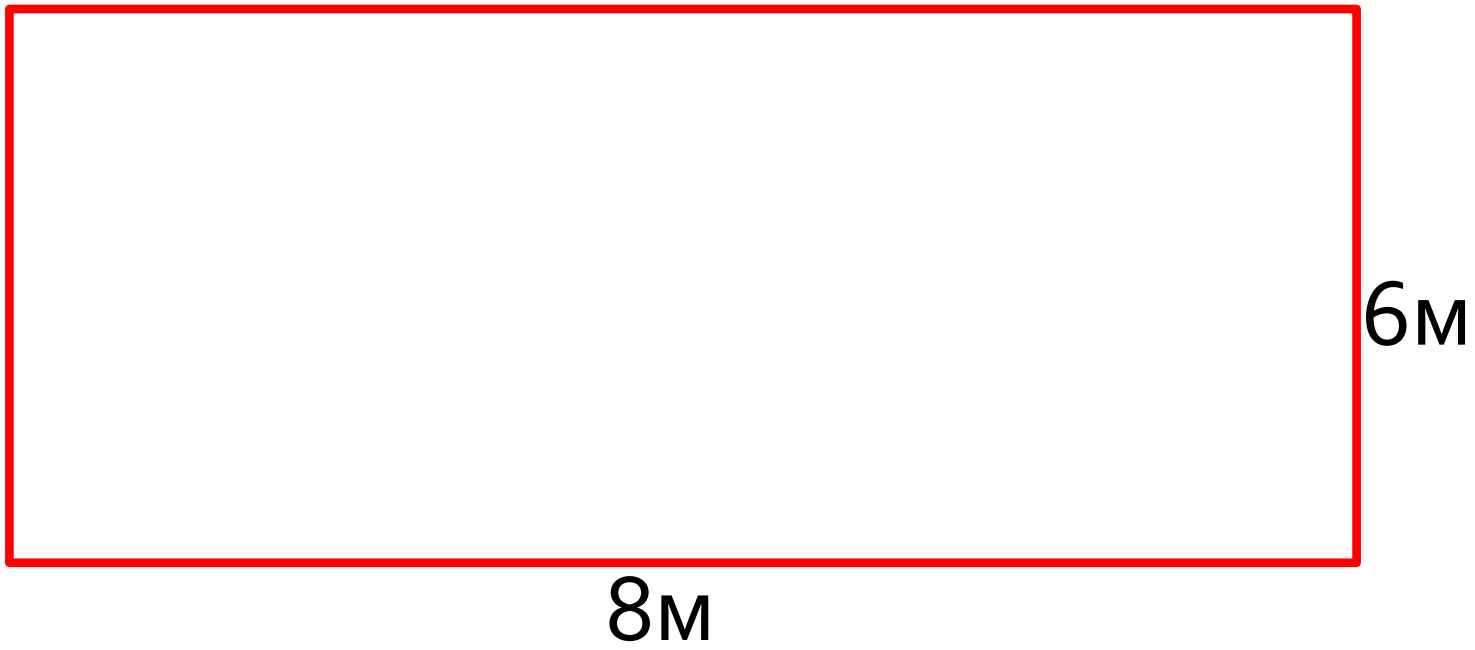

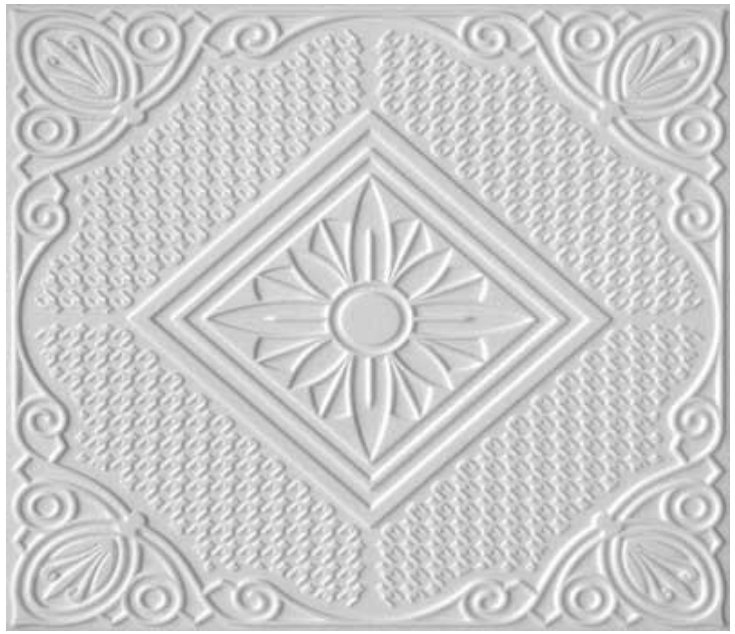

Сколько нужно купить плиток размером 50 * 50 см, чтобы покрыть ей весь потолок?

2.Расчет площади поверхности стен

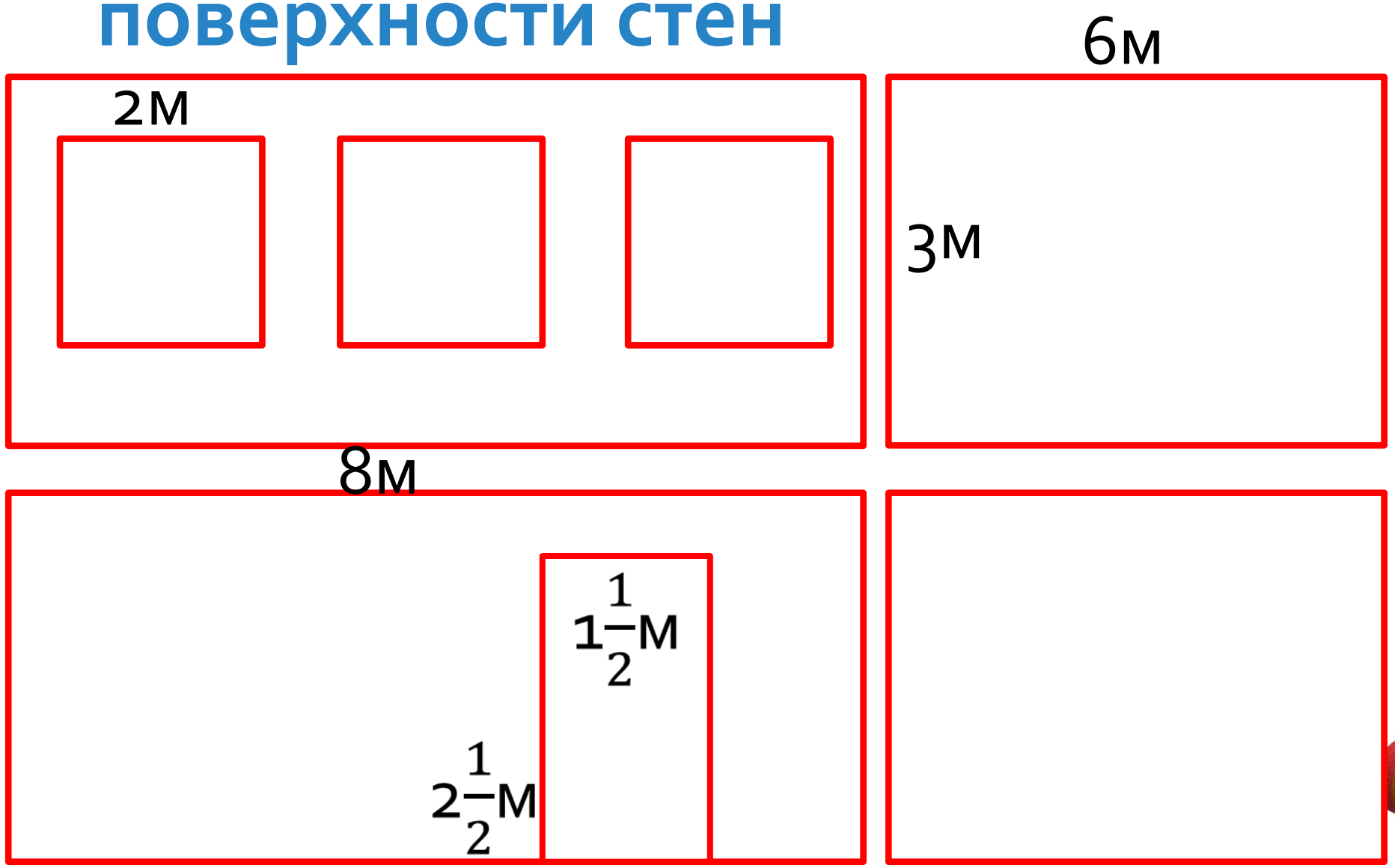

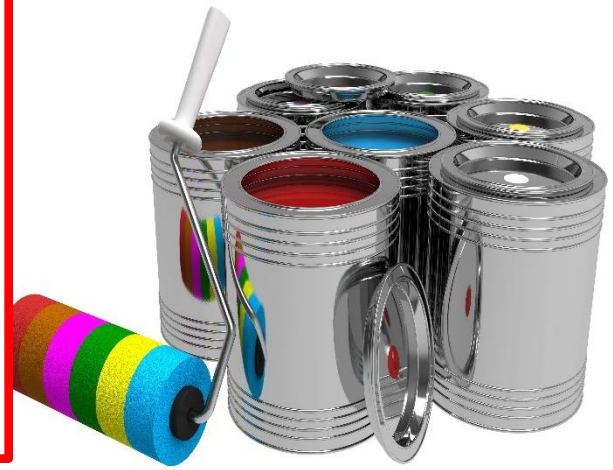

Сколько двухкилограммовых банок краски нужно купить, чтобы покрасить стены, если на 1 м^2 нужно 2 кг краски?

3.Расчет площади пола

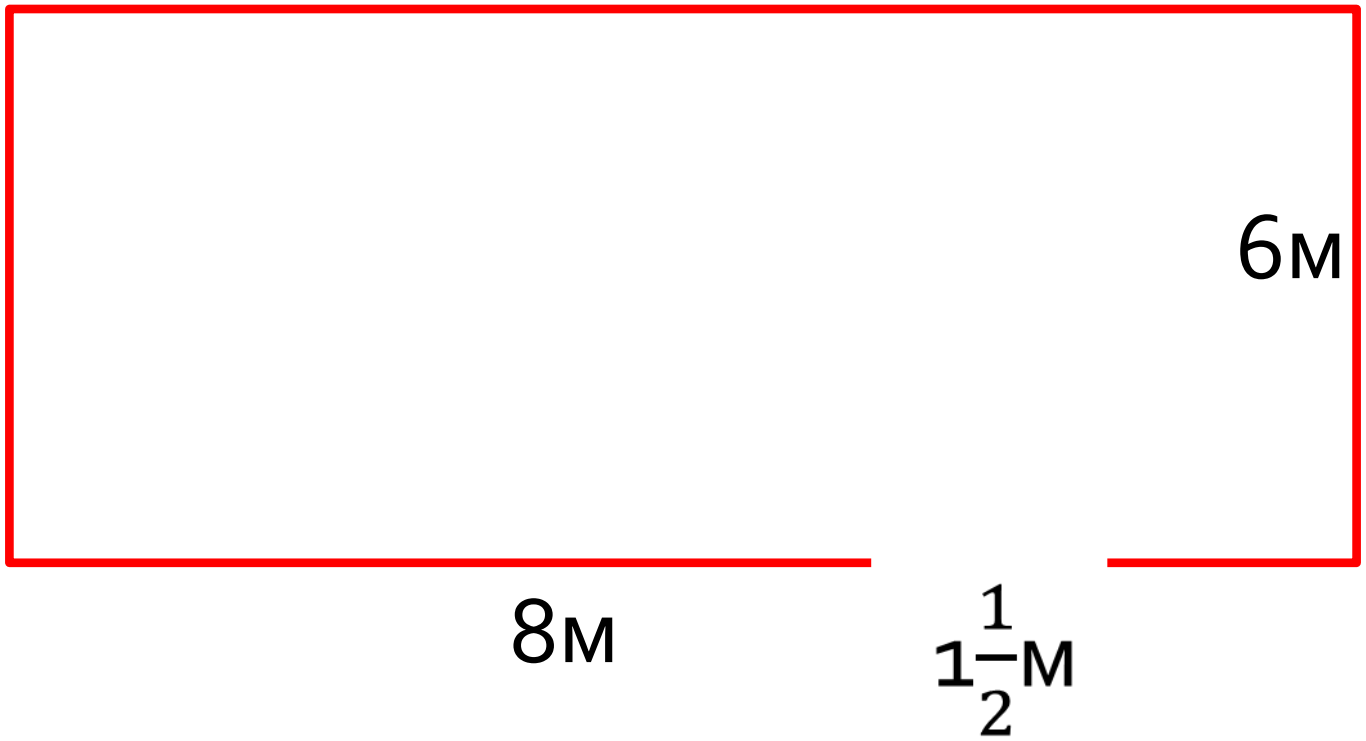

1.Сколько 3х метровых реек плинтуса нужно купить для кабинета, если порог двери плинтус не кладут?

2.

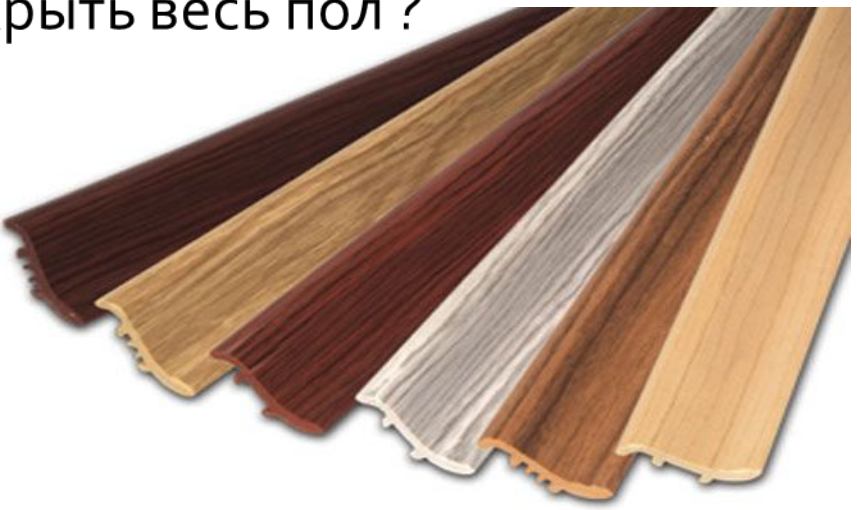

Сколько нужно купить дощечек ламината размером $\frac{1}{5}$м х $\frac{4}{5}$м, чтобы покрыть весь пол ?

Какой кондиционер купить для кабинета, если в продаже есть кондиционеры на 100м^3 и на 200м^3?

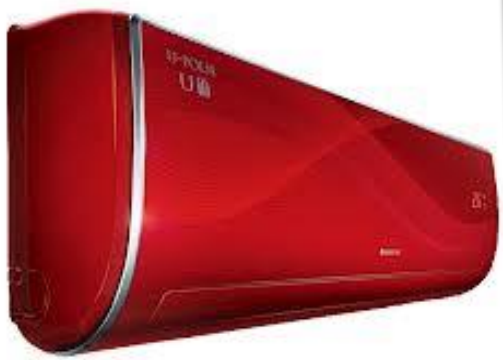

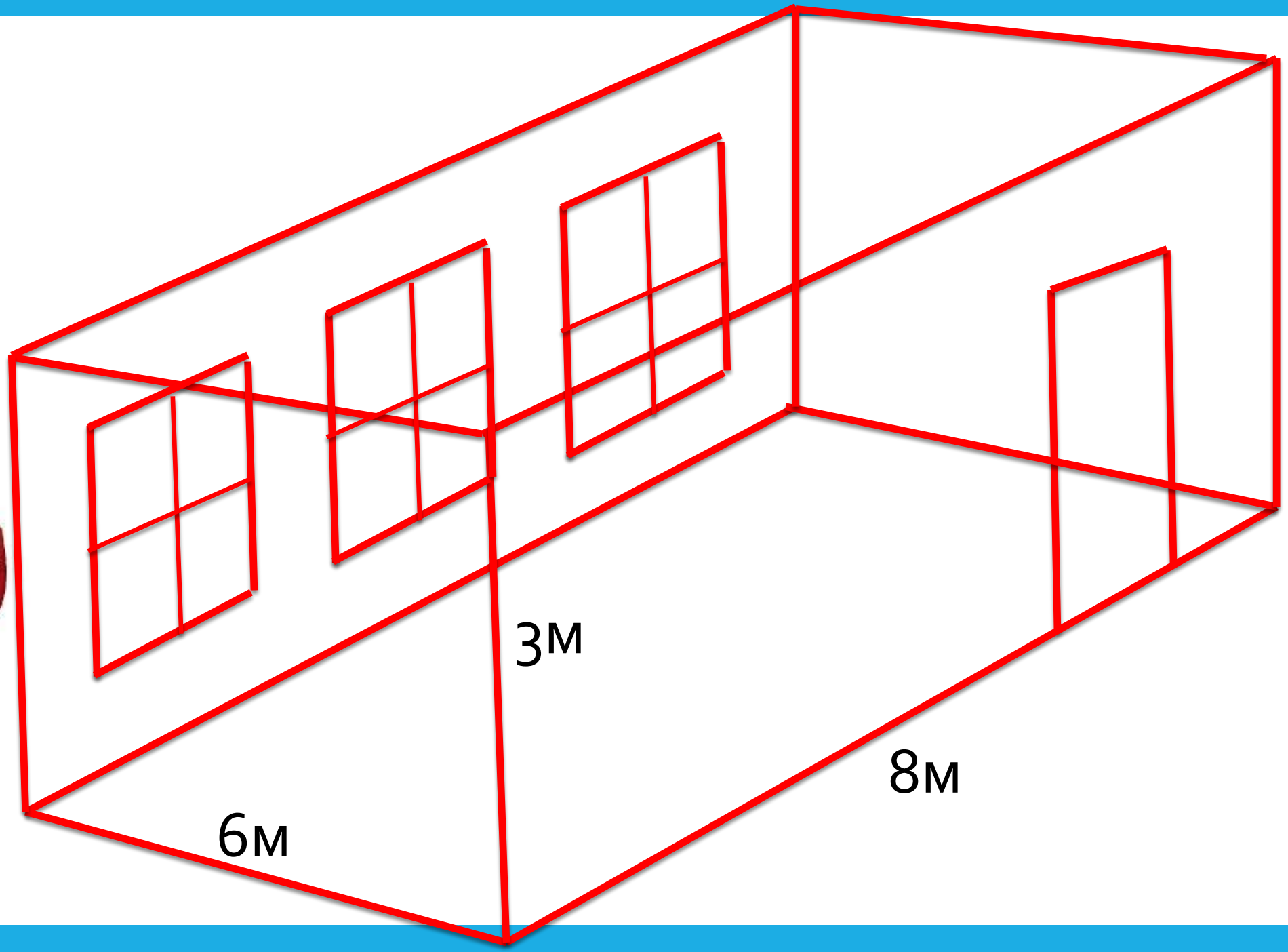

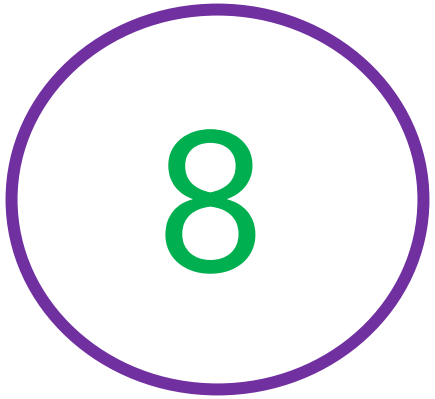
8

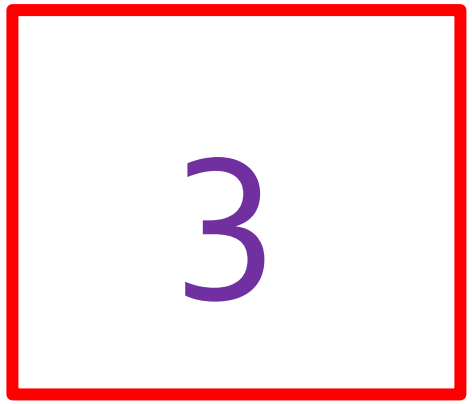
3

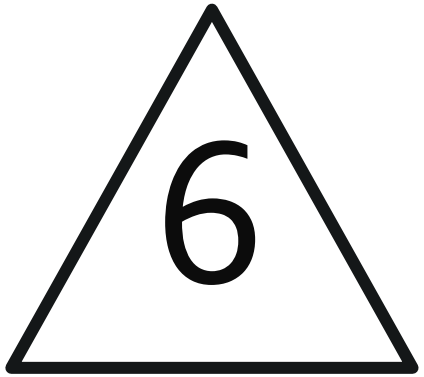
6

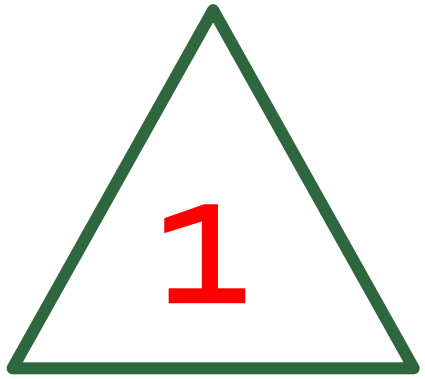
1

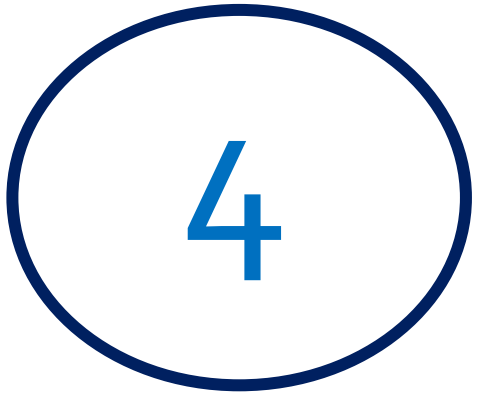
4

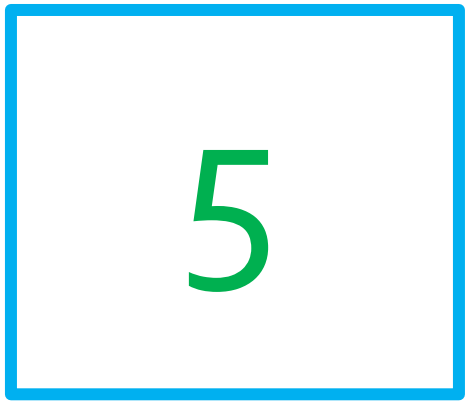
5

ВСЕМ БОЛЬШОЕ СПАСИБО!