Правильные многоугольники

Учитель математики МОУ «РумянцевскаяСОШ»
Руденко Н.П.
9 класс

Ответьте на вопросы:

- 1).

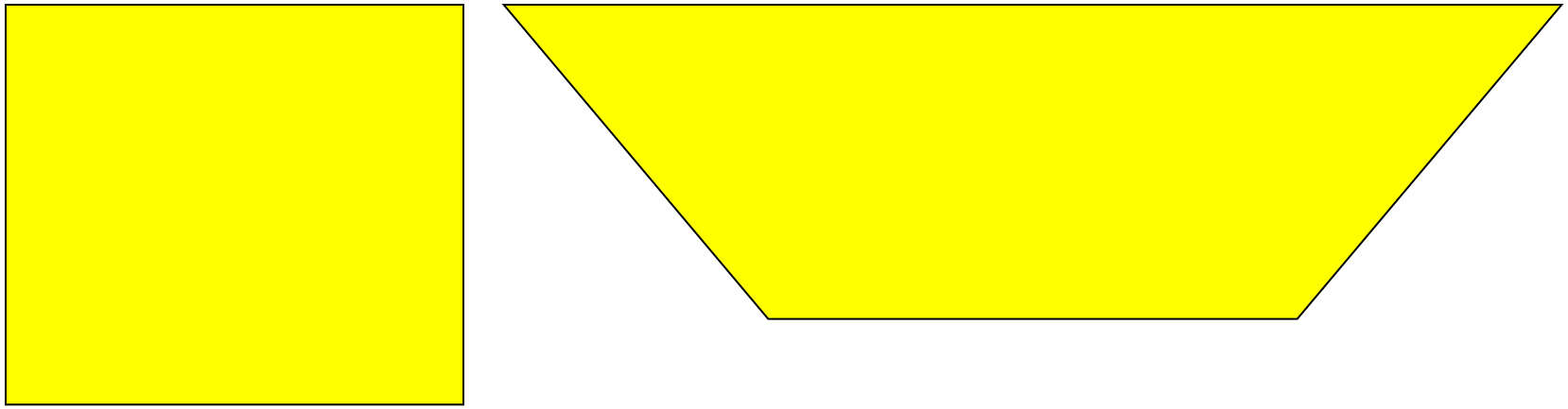

Какой многоугольник называется правильным?

Ответьте на вопросы:

- 2). По какой формуле находится сумма всех внутренних углов правильного многоугольника?
- 3). Какая окружность называется вписанной в многоугольник?
- 4). Какая окружность называется описанной около многоугольника?

Формула площади многоугольника, в который можно вписать окружность

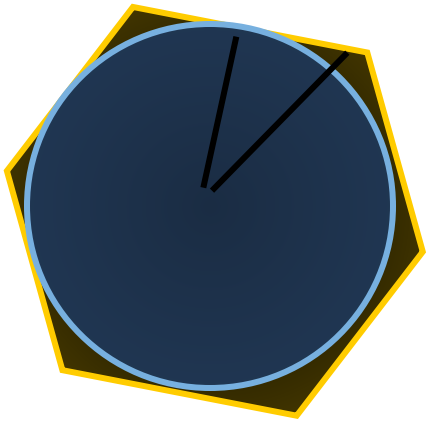

S=1/2Pr;

где P- периметр многоугольника,

r- радиус вписанной окружности

Вычислите элементы правильного многоугольника

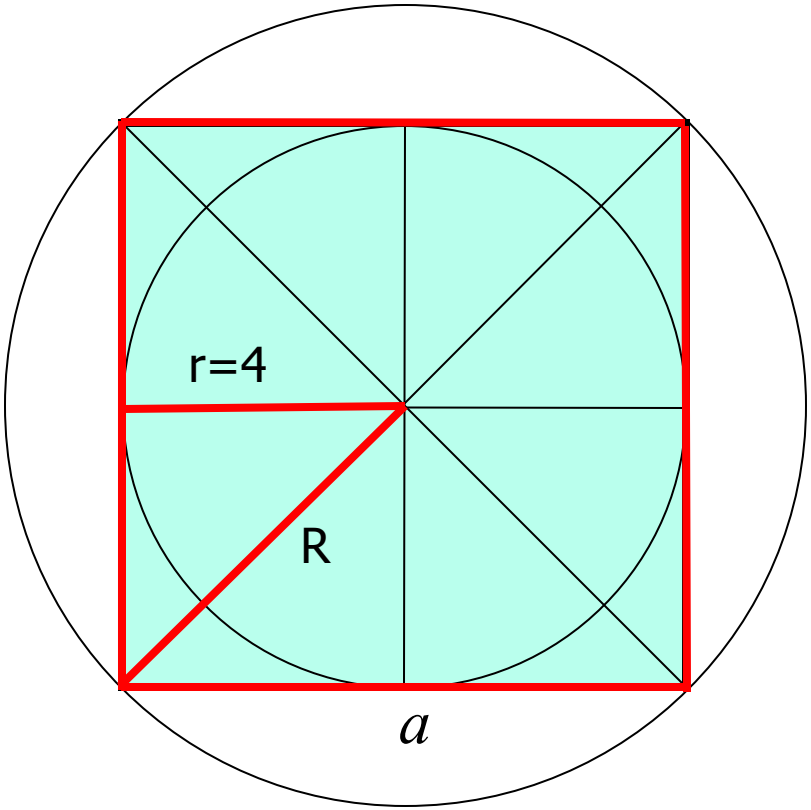

r = 4

$R =$?

$a =$?

$P =$?

$S =$?

Моделирование одежды

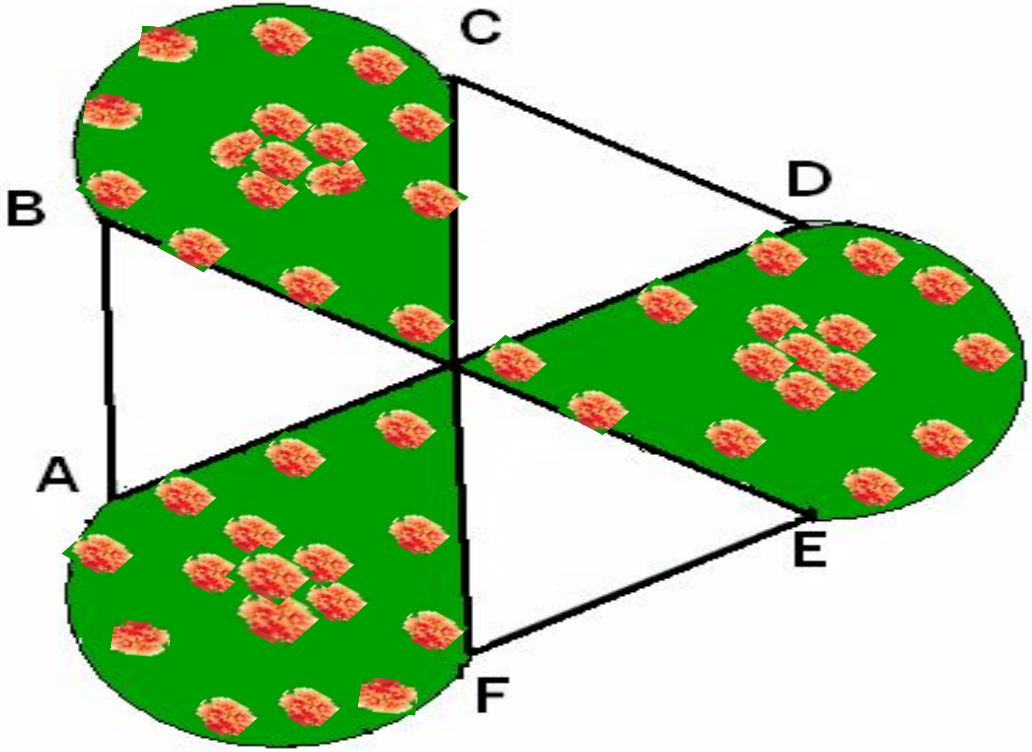

Проекты клумб

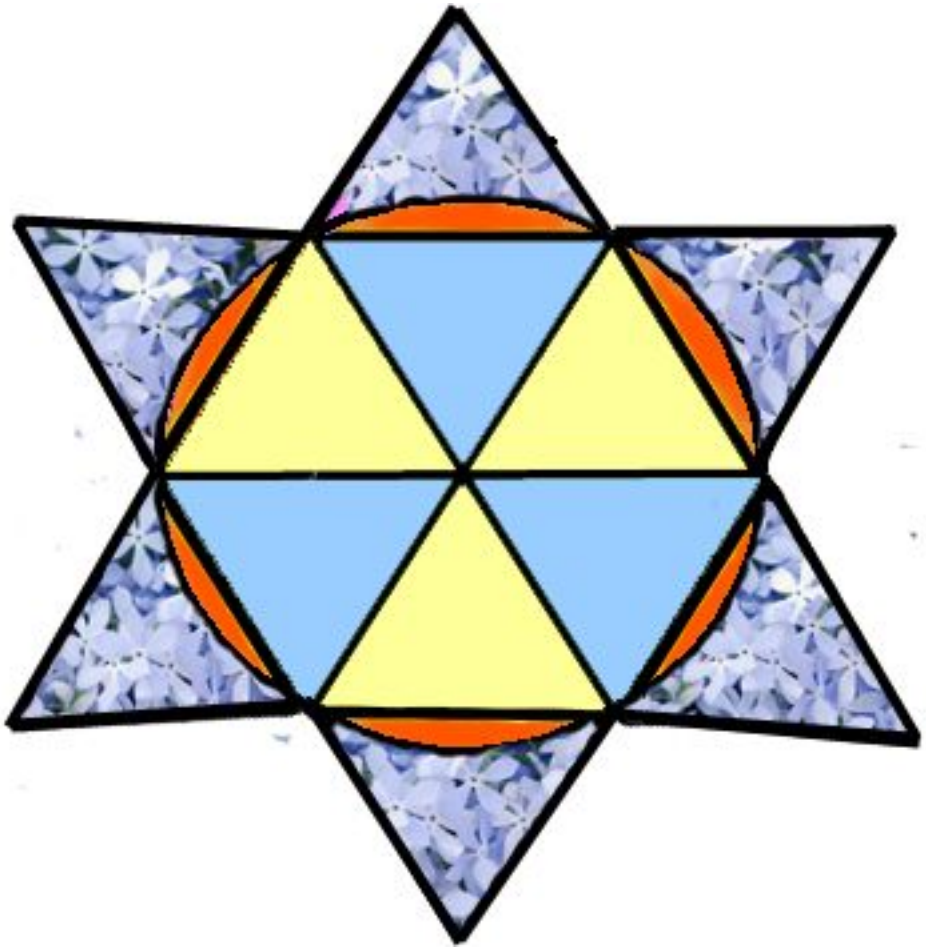