Прямоугольный параллелепипед

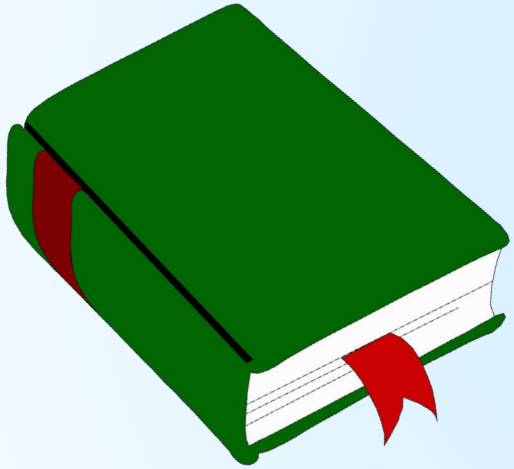

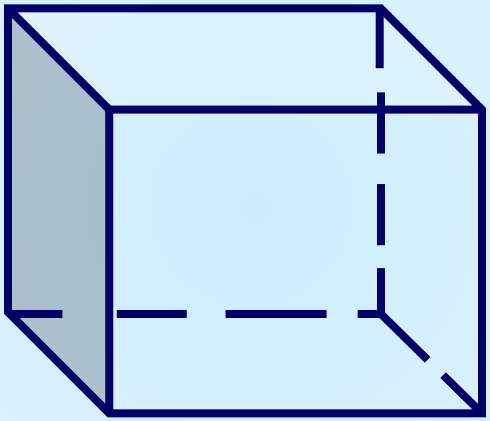

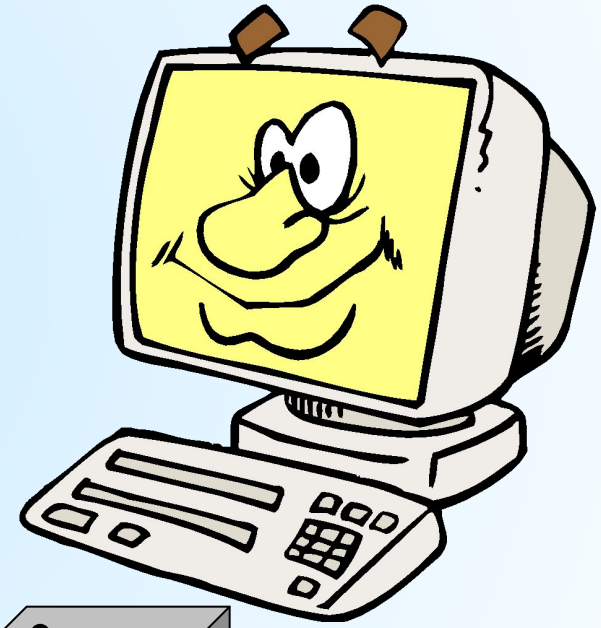

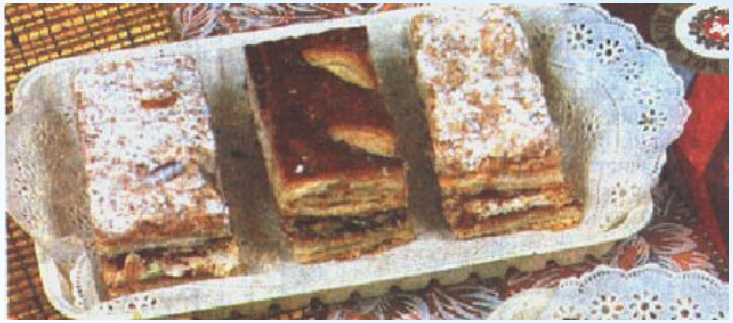

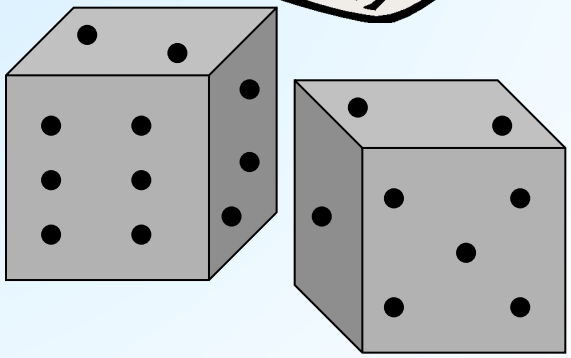

вершины

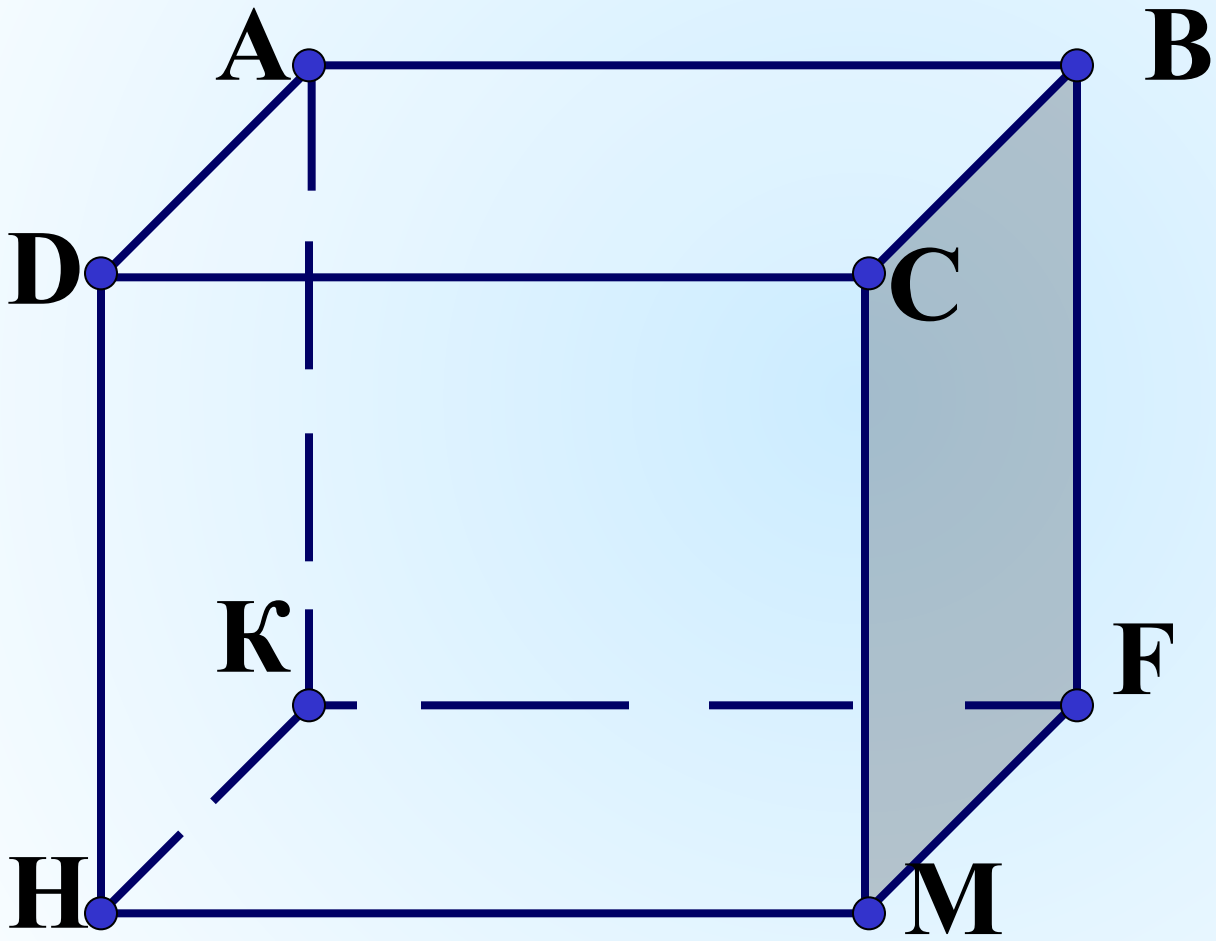

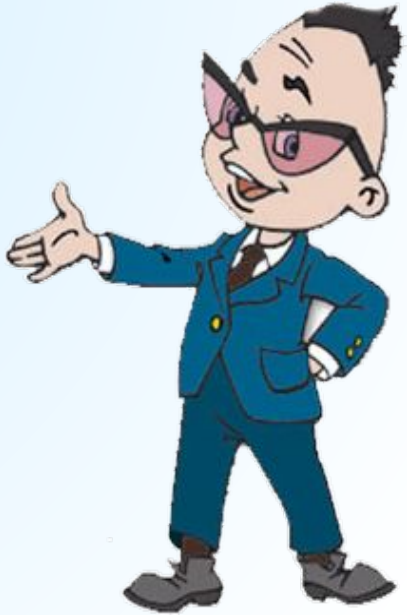

рёбра

ИЗМЕРЕНИЯ

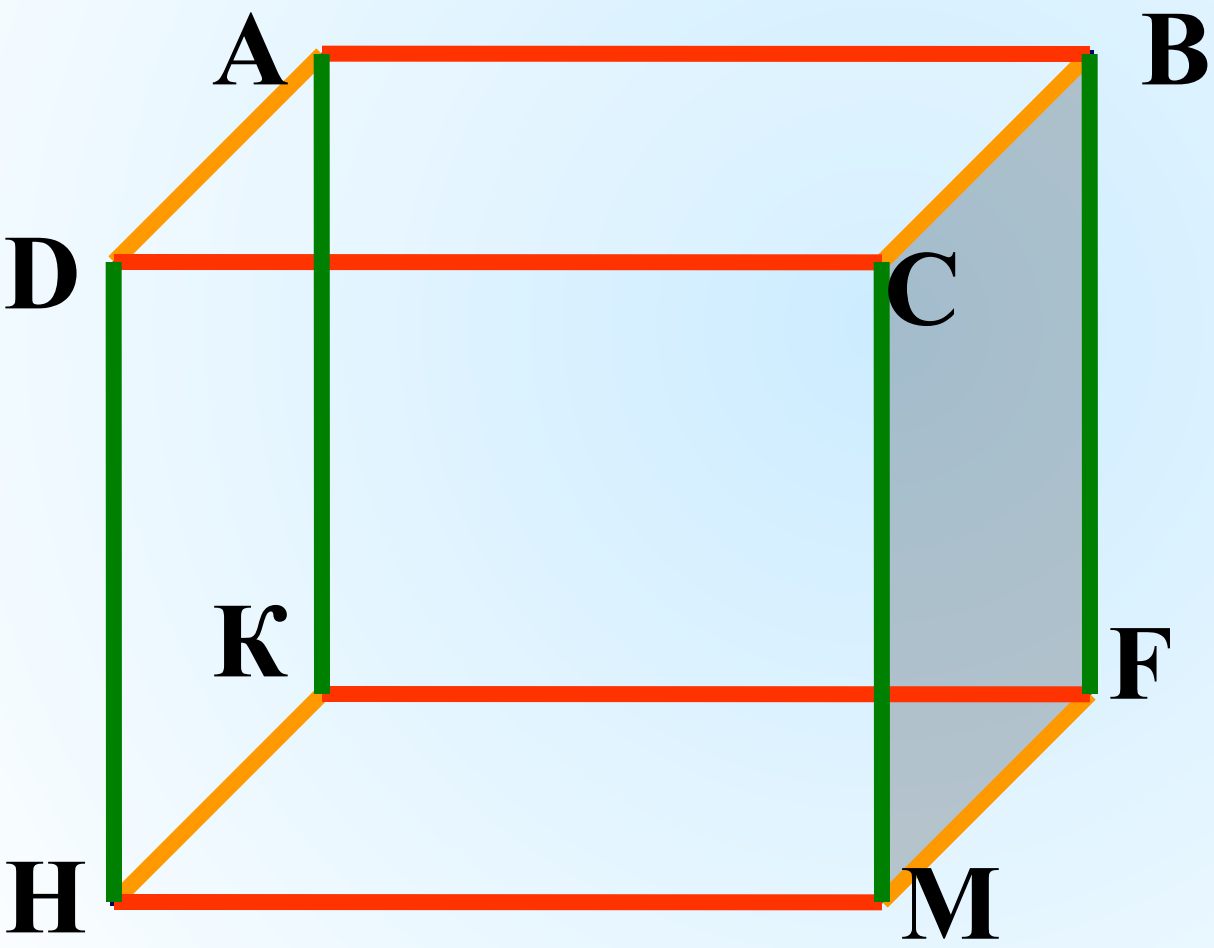

длина

ширина

высота

грани

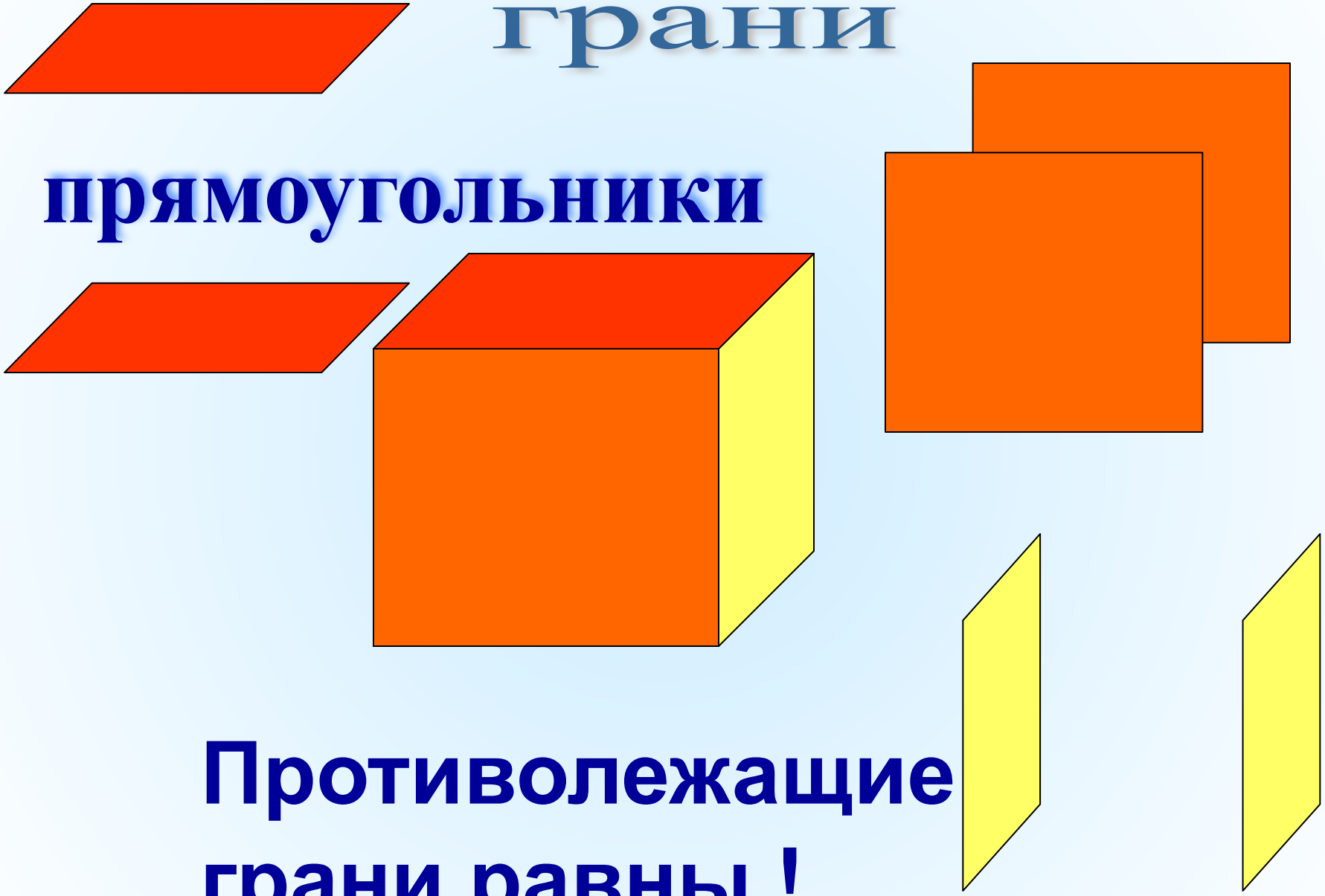

прямоугольники

Противолежащие грани равны !

Прямоугольный параллелепипед

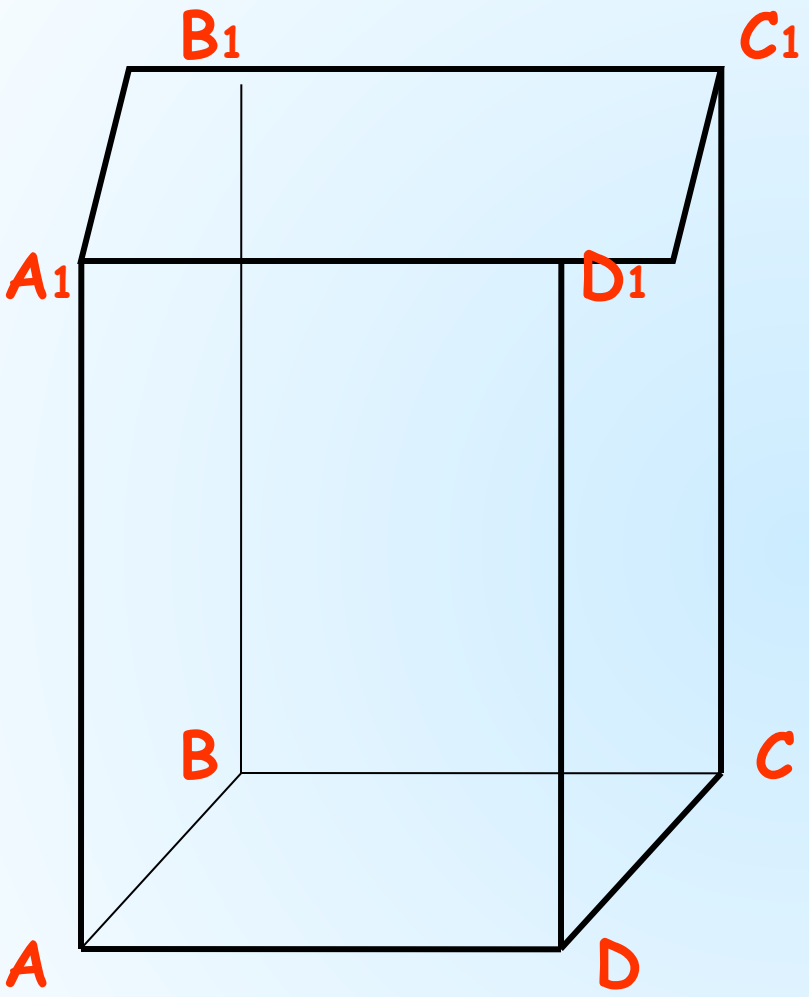

Вершин - 8

Ребер - 12

Граней - 6

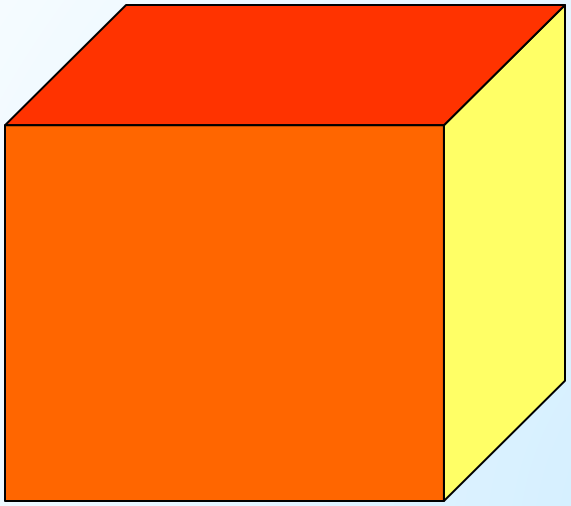

развёртка

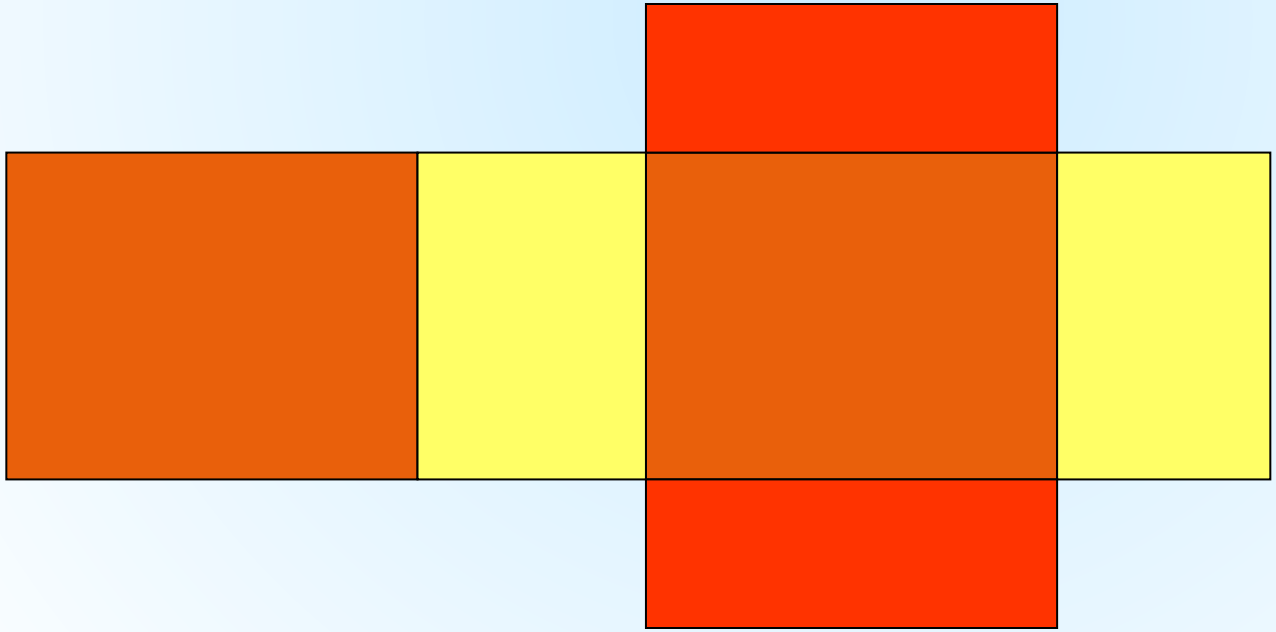

Какие из фигур могут быть развёртками прямоугольного параллелепипеда?

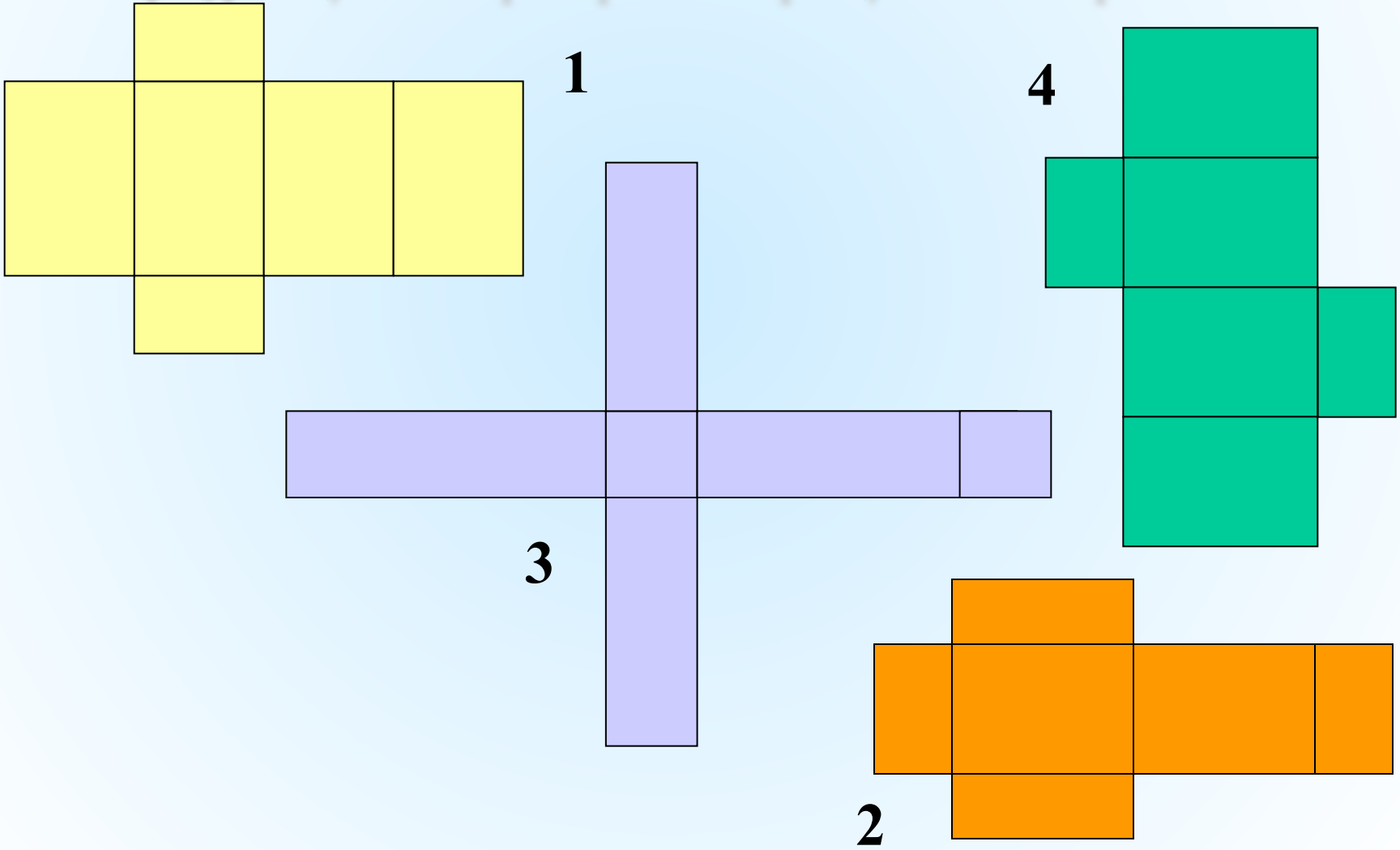

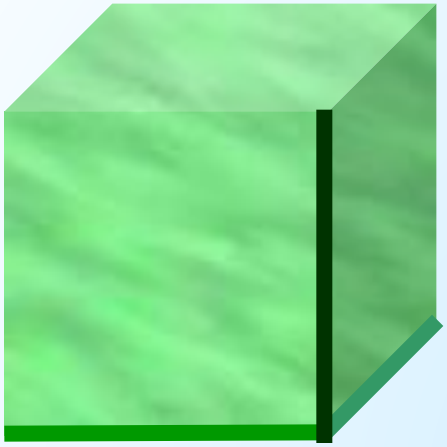

Куб-

прямоугольный параллелепипед, у которого все измерения равны

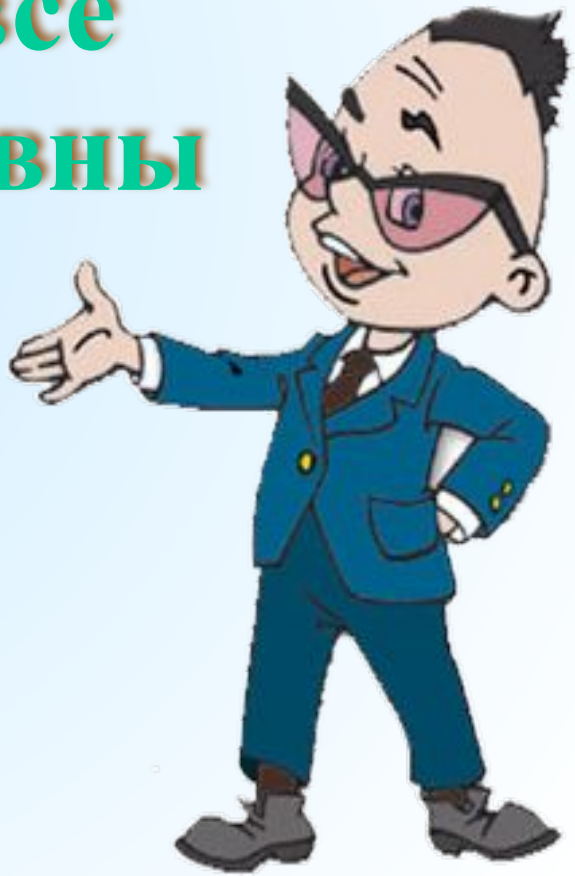

Какими геометрическими фигурами являются грани куба?

Какие из фигур не могут быть развёртками куба?

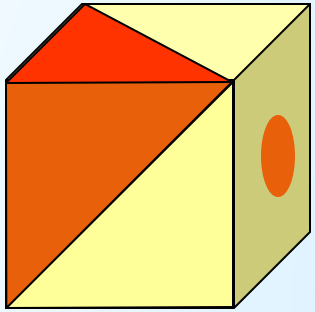

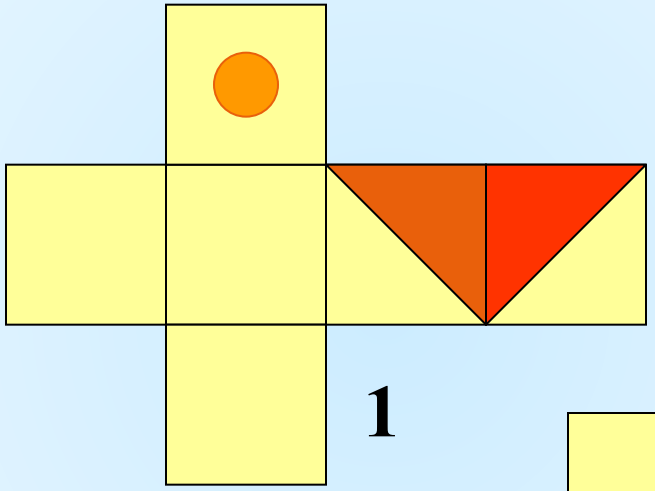

1

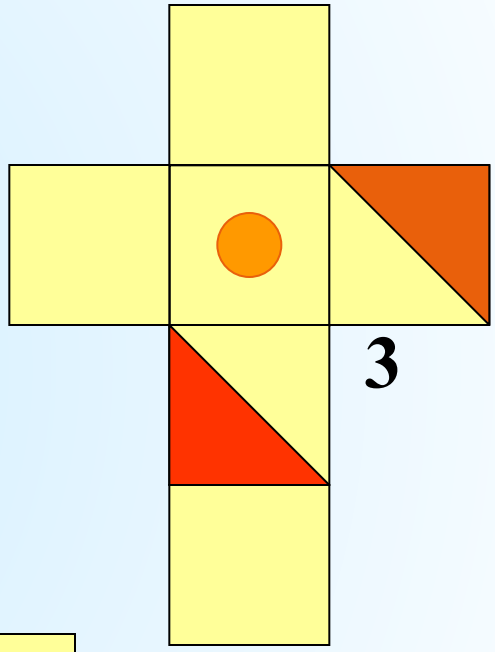

3

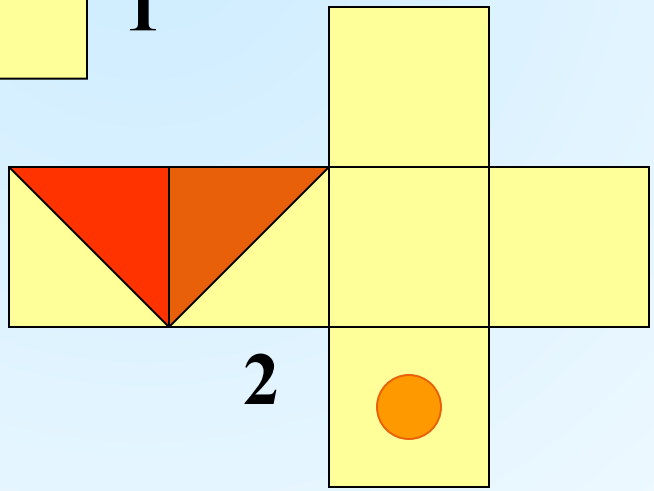

2

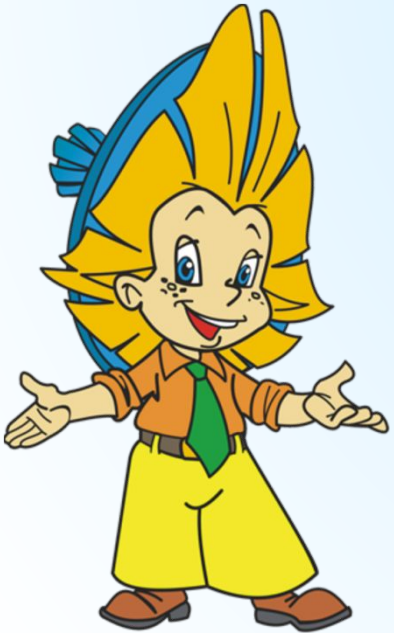

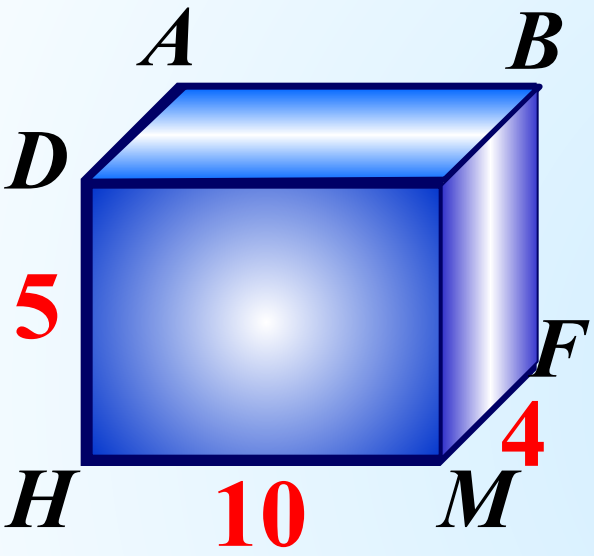

Вычислить общую длину всех рёбер и площадь поверхности прямоугольного параллелепипеда, если его измерения 10см, 5см, 4см.

$$L = 4 \cdot (10+5+4) =$$

$$S = 2 \cdot (10 \cdot 5 + 10 \cdot 4 + 5 \cdot 4) =$$

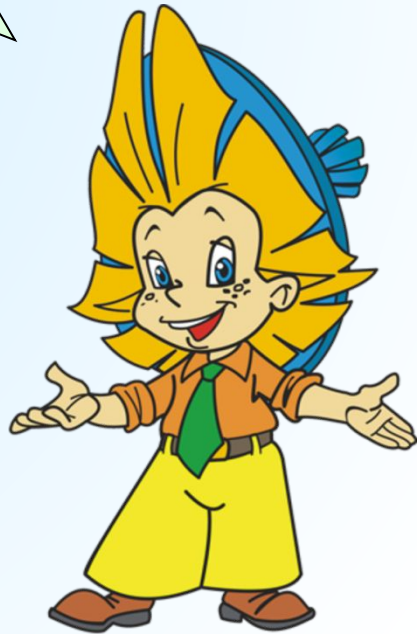

Начертите прямоугольный параллелепипед

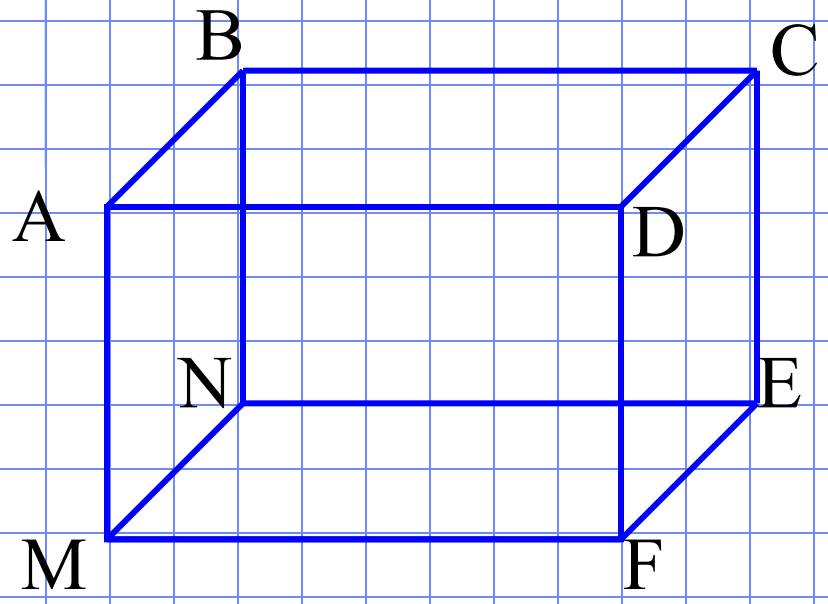

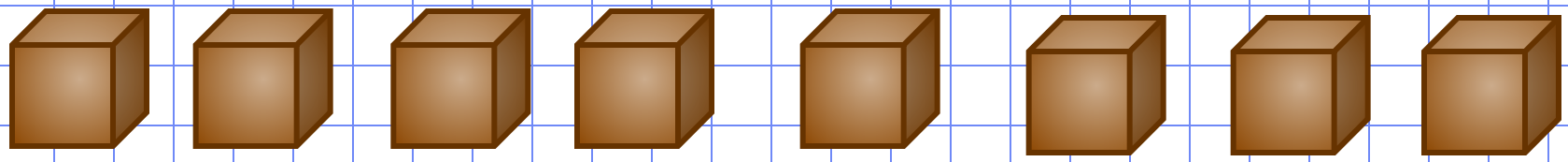

$$S = 2 \cdot (a \cdot b + b \cdot c + a \cdot c)$$

$$L = 4 \cdot (a + b + c)$$

Из 8 одинаковых кубиков со стороной 1 см складывают прямоугольные параллелепипеды. Изобразите из кубиков все возможные варианты. Какой из параллелепипедов имеет наименьшую площадь?

S=24 *см*^{2}

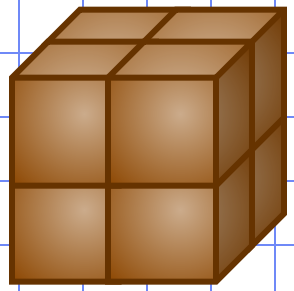

S=24 *см*^{2}

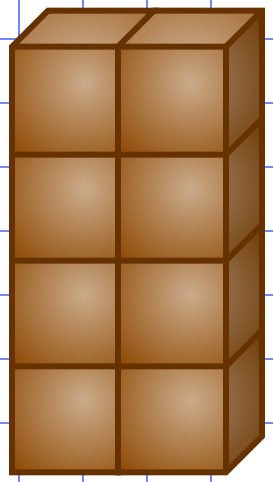

S=34 *см*^{2}

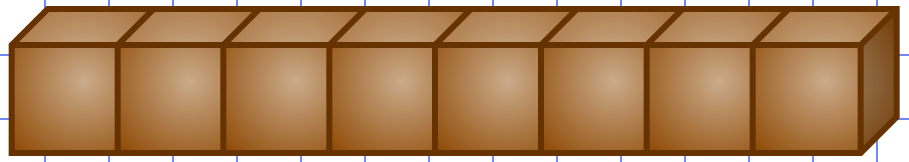

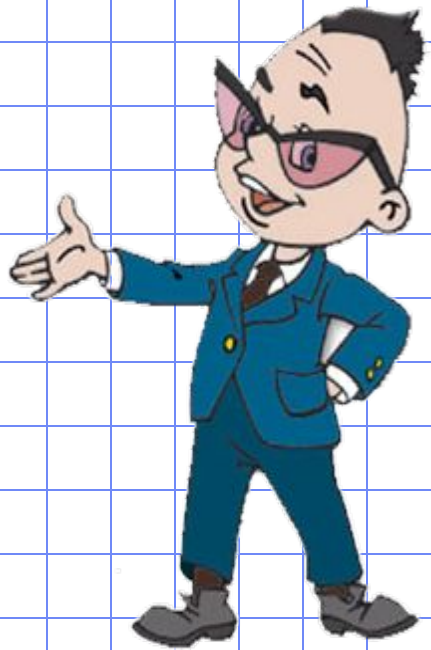

Проверь себя:

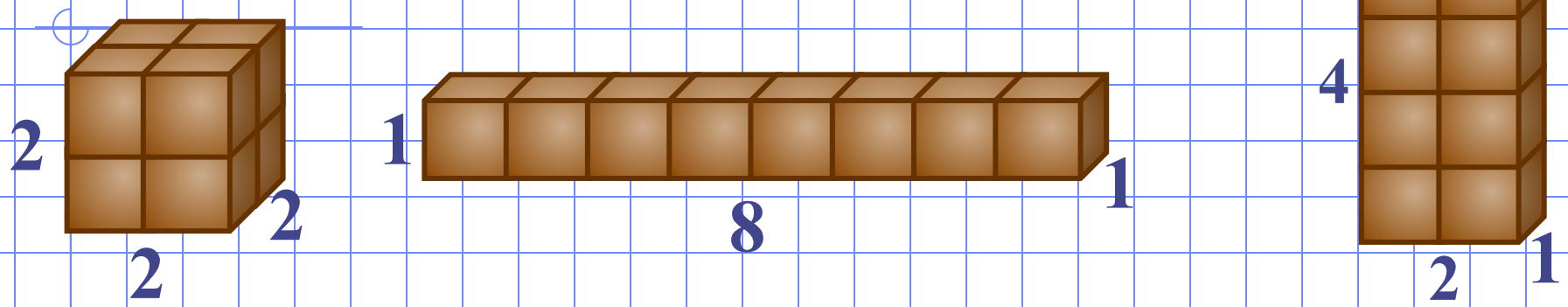

$S = (2 \cdot 2) \cdot 6 = 24\ см^2$

$S = (8 \cdot 1) \cdot 4 + (1 \cdot 1) \cdot 2 = 34\ см^2$

$S = (2 \cdot 4) \cdot 2 + (1 \cdot 4) \cdot 2 + (2 \cdot 1) \cdot 2 = 28\ см^2$

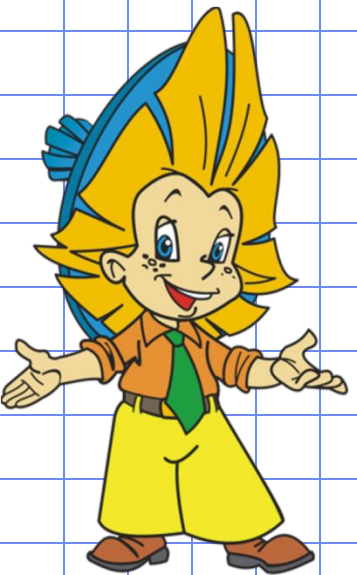

Что такое объем?

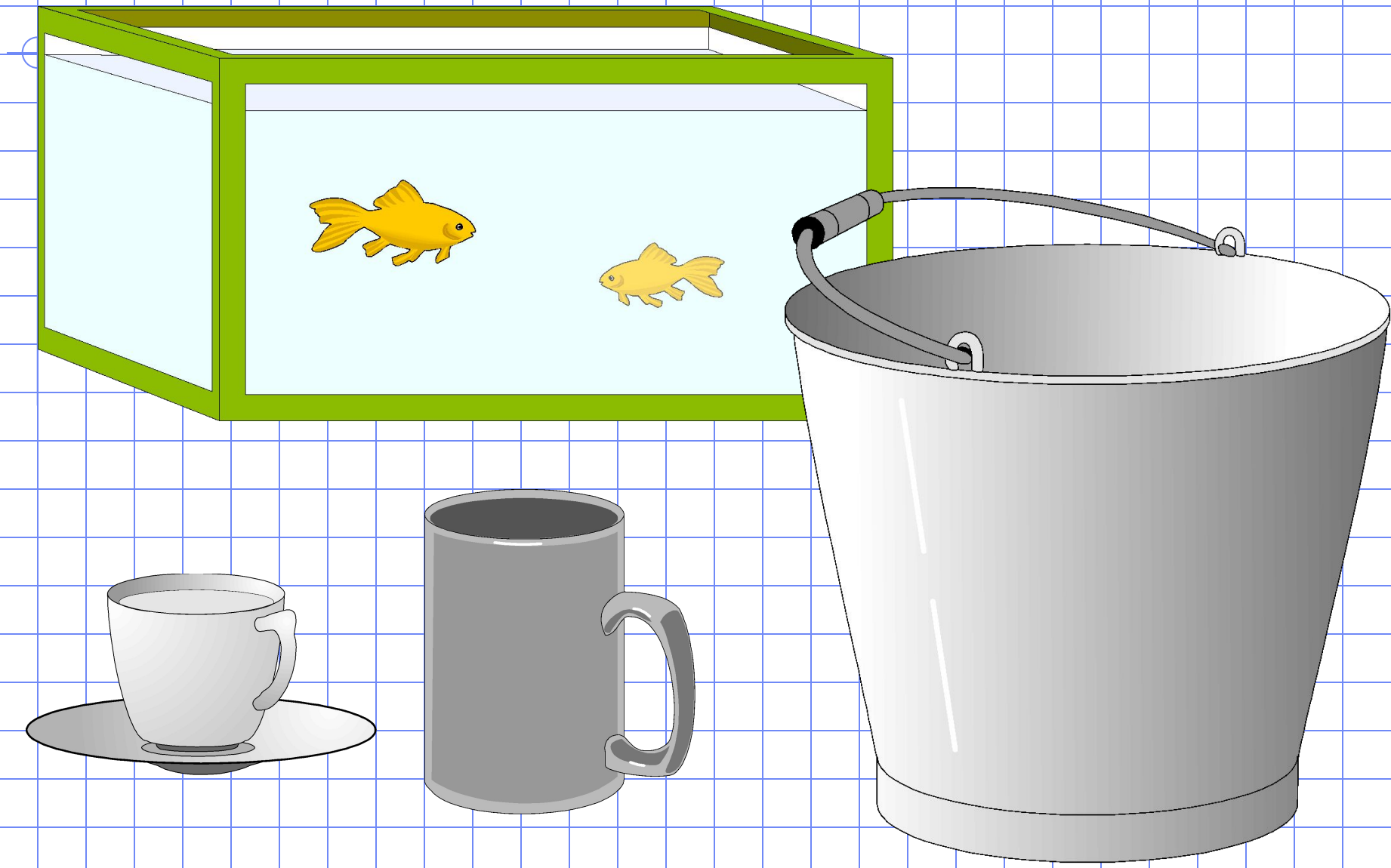

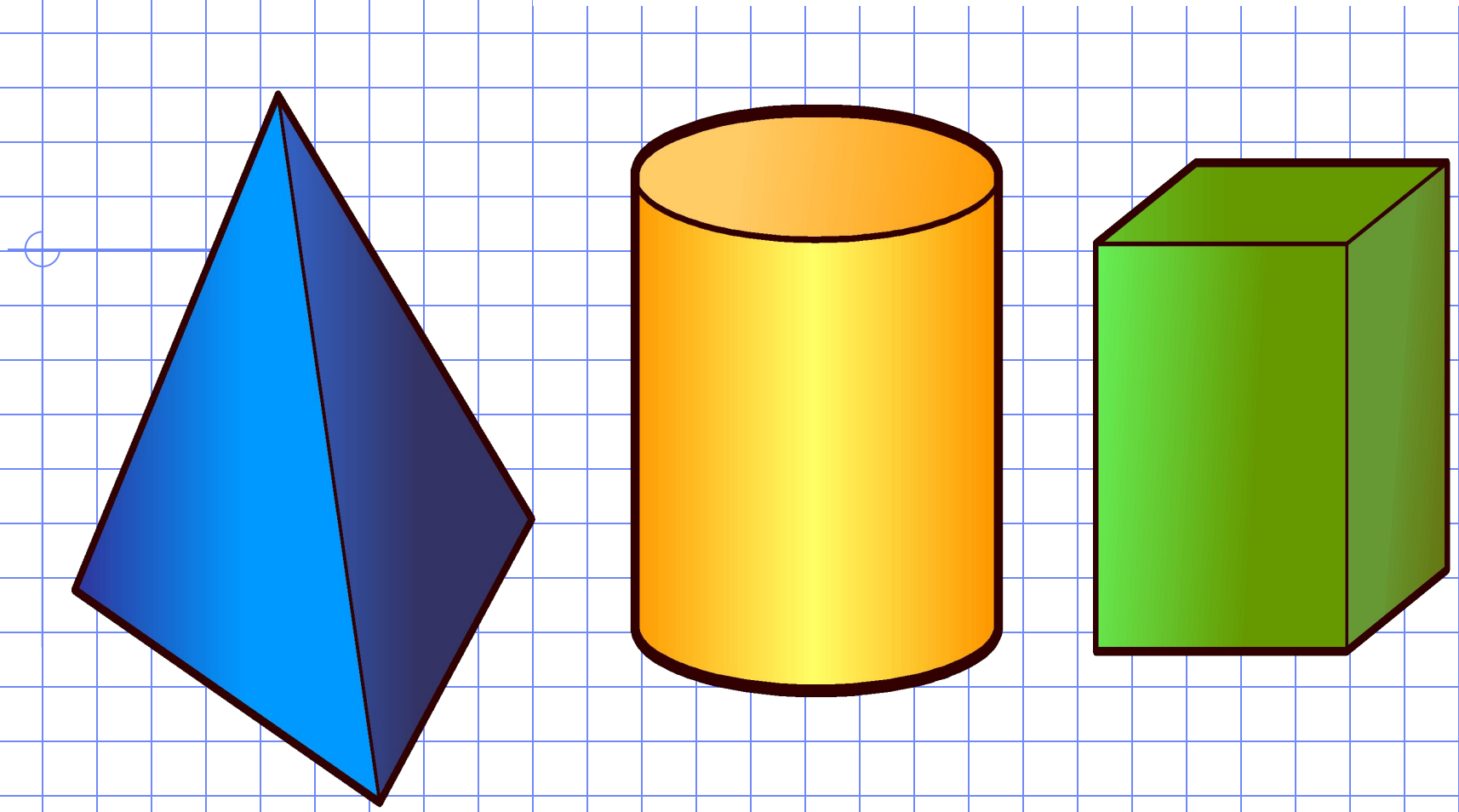

Кубический сантиметр

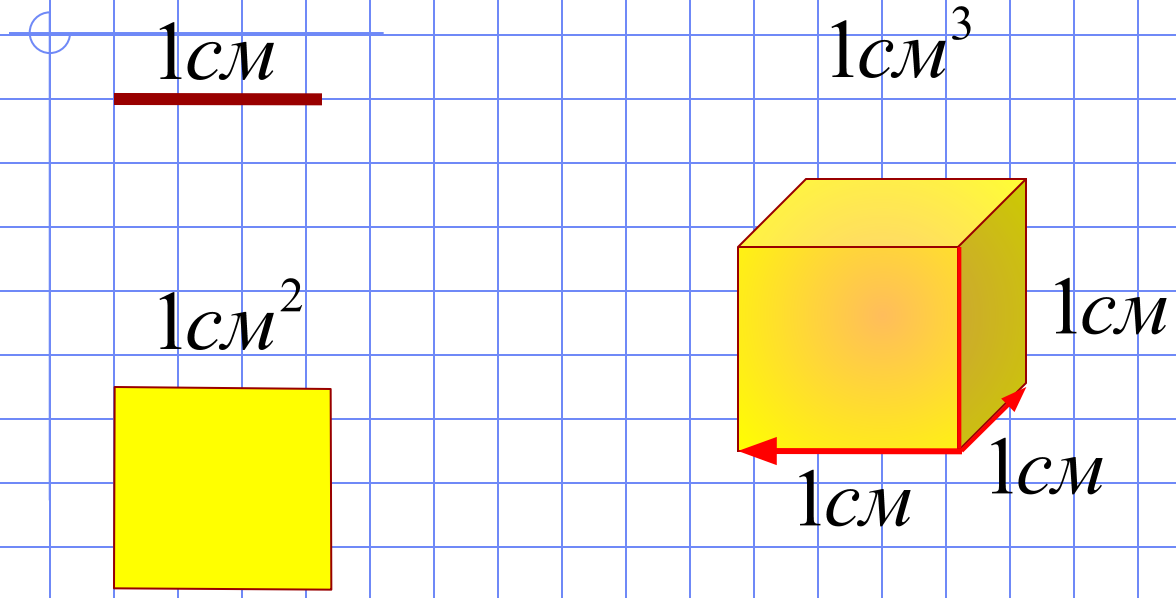

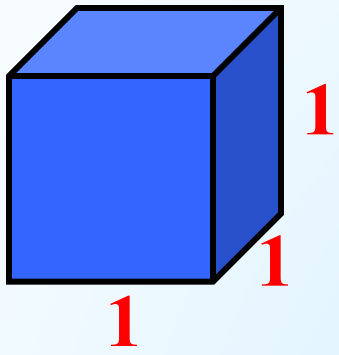

Единица измерения объёма – куб со стороной 1

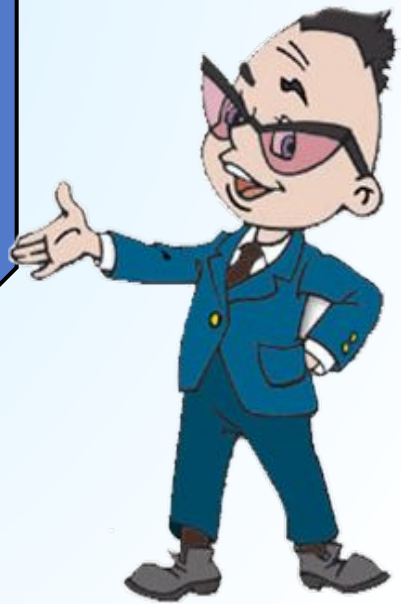

$V = 1$ ед^3

1 см

1 см^3

1 мм^3

1 дм^3

Объем прямоугольного параллелепипеда

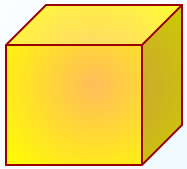

$1 см^3$

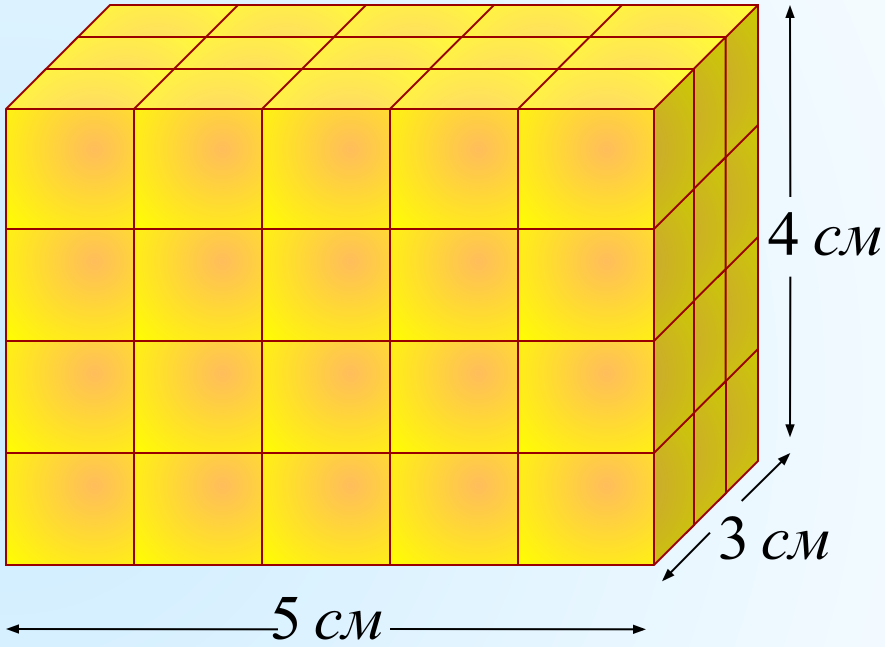

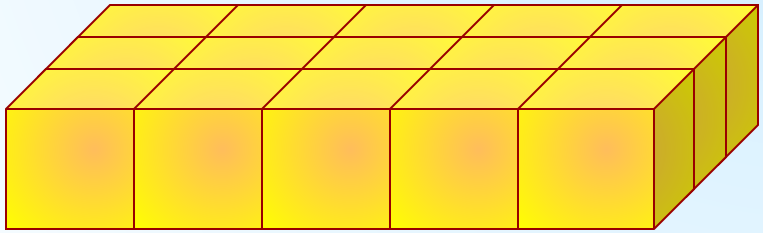

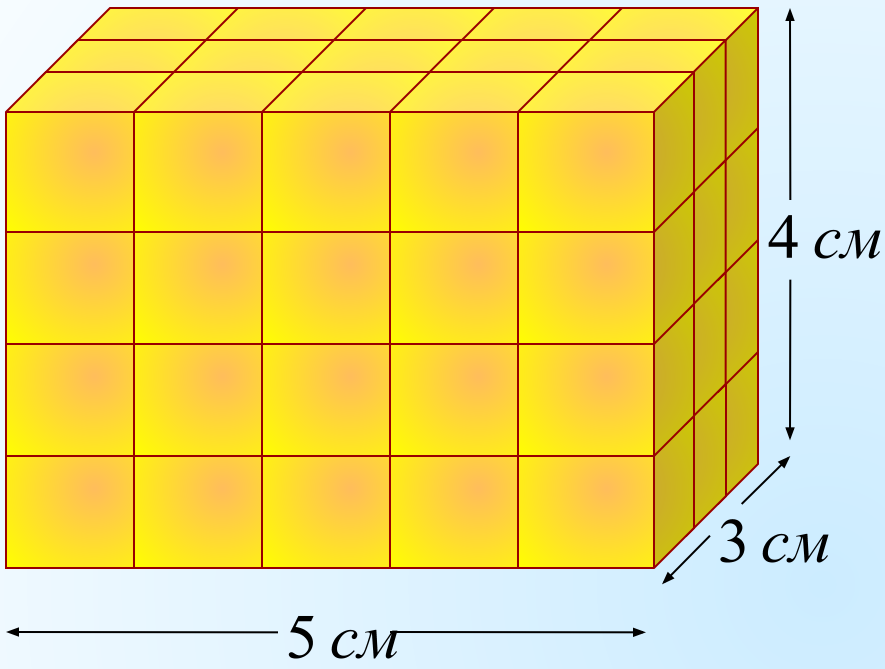

V – объем

$$V = 5см \cdot 3см \cdot 4см = 60см^3$$

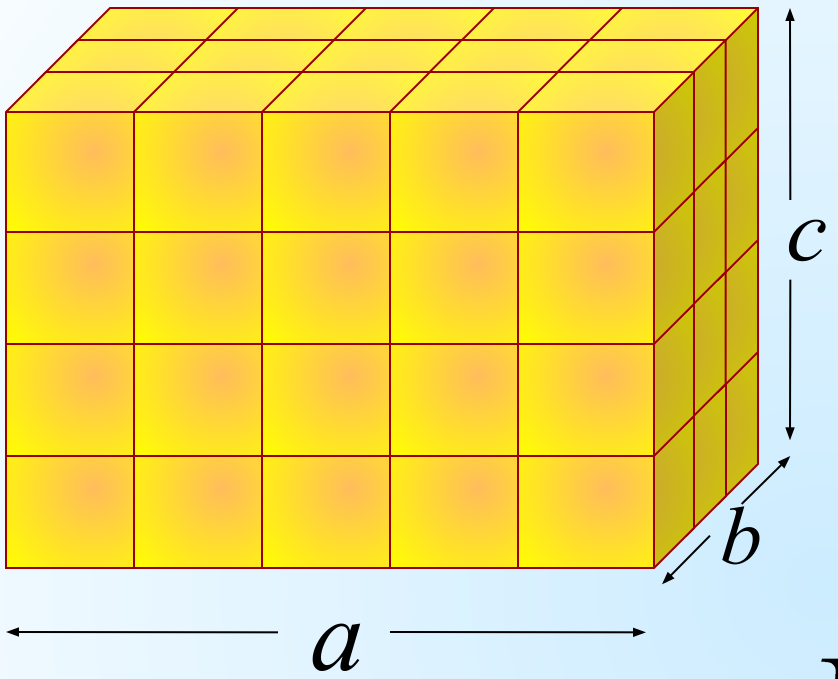

V – объем

$$V = a \cdot b \cdot c$$

$$V = abc$$

a, b, c – измерения

Объем прямоугольного параллелепипеда

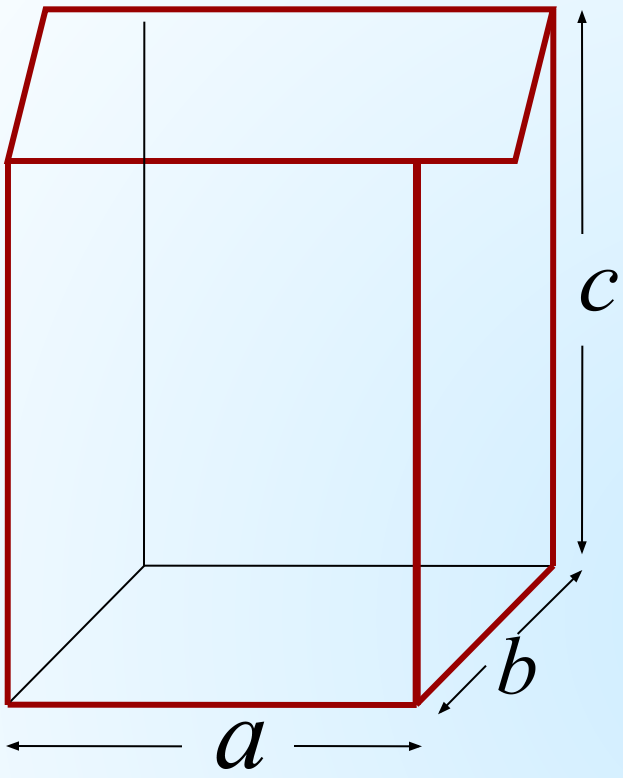

$$V - \text{объем}$$

$$V = abc$$

$$\left.\begin{array}{l} a - \text{длина} \\ b - \text{ширина} \\ c - \text{высота} \end{array}\right\} - \text{измерения}$$

Объем прямоугольного параллелепипеда

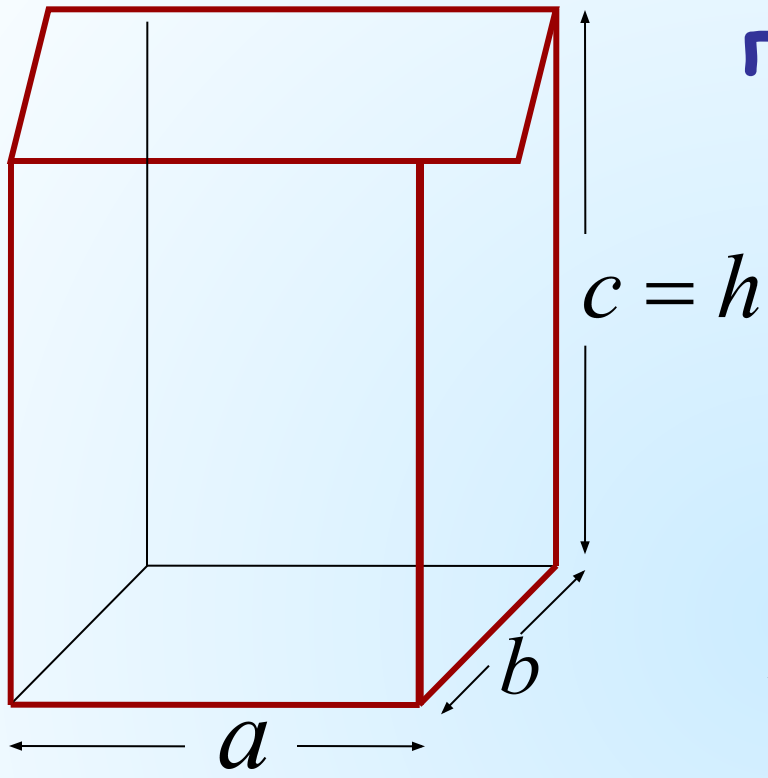

$V - объем$

$$V = abc$$

$$ab = S_o$$

$$V = S_o c = S_o h$$

$S_o - площадь\ основания$

$h - высота$

$$V = S_o h$$

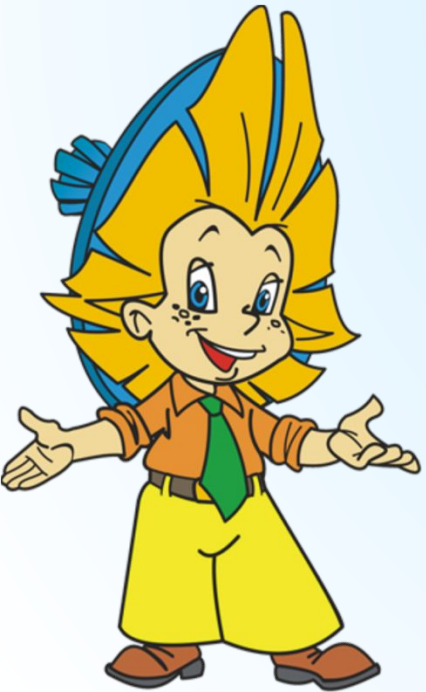

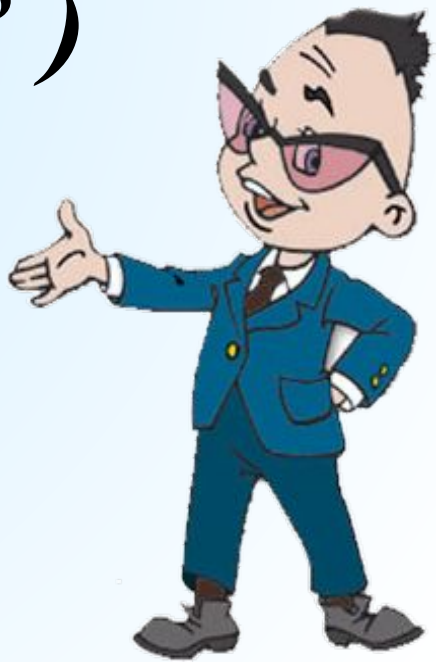

Найти объём прямоугольного параллелепипеда, если его измерения 6см, 3см, 4см.

$$V = a \cdot b \cdot h;$$

$$V = 6 \cdot 3 \cdot 4 = 72\ (см^3)$$

Объем куба

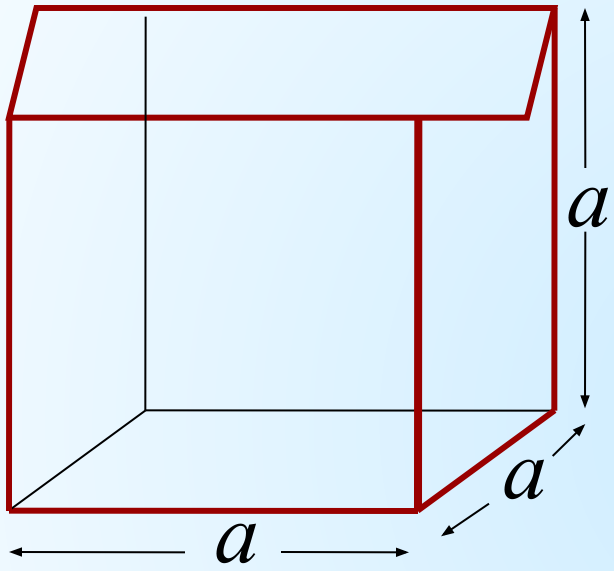

$$V - \text{объем}$$

$$V = abc$$

$$a = b = c$$

$$V = a \cdot a \cdot a = ?$$

$$V = a^3$$

Формула объема куба

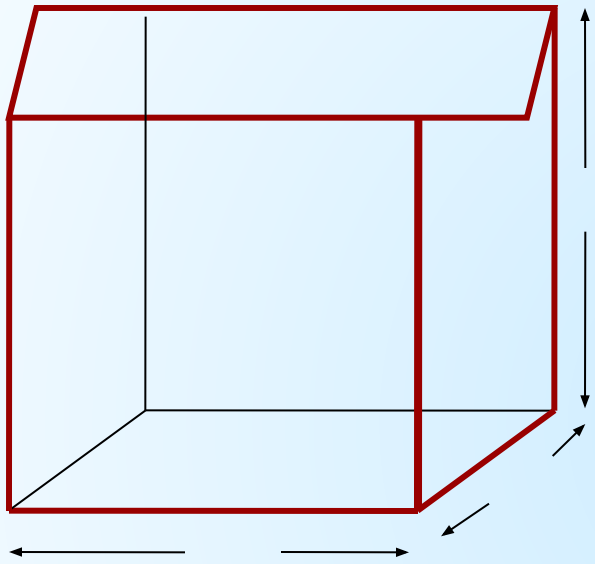

Пример

Ребро куба равно 5 см. Найдите объем.

Объём

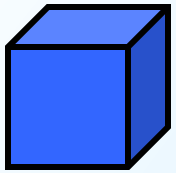

1 см^3

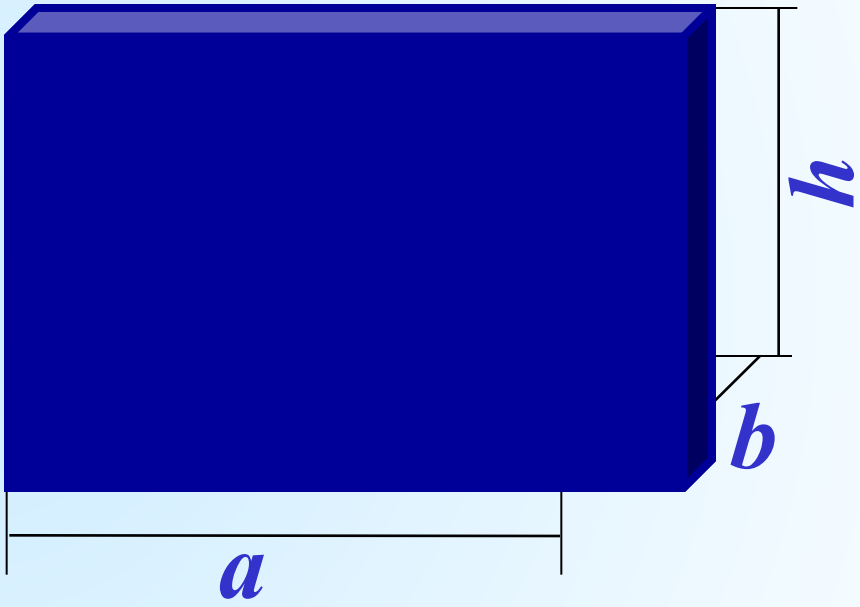

1 слой :

4 x 5 = 20 (*см*^{3})

2 слой?

4 x 5 = 20 (*см*^{3})

3 слой?

4 x 5 = 20 (*см*^{3})

Всего:

4 x 5 x 3 = 60 (*см*^{3})

$$V = a \cdot b \cdot h$$

Найти объём фигур

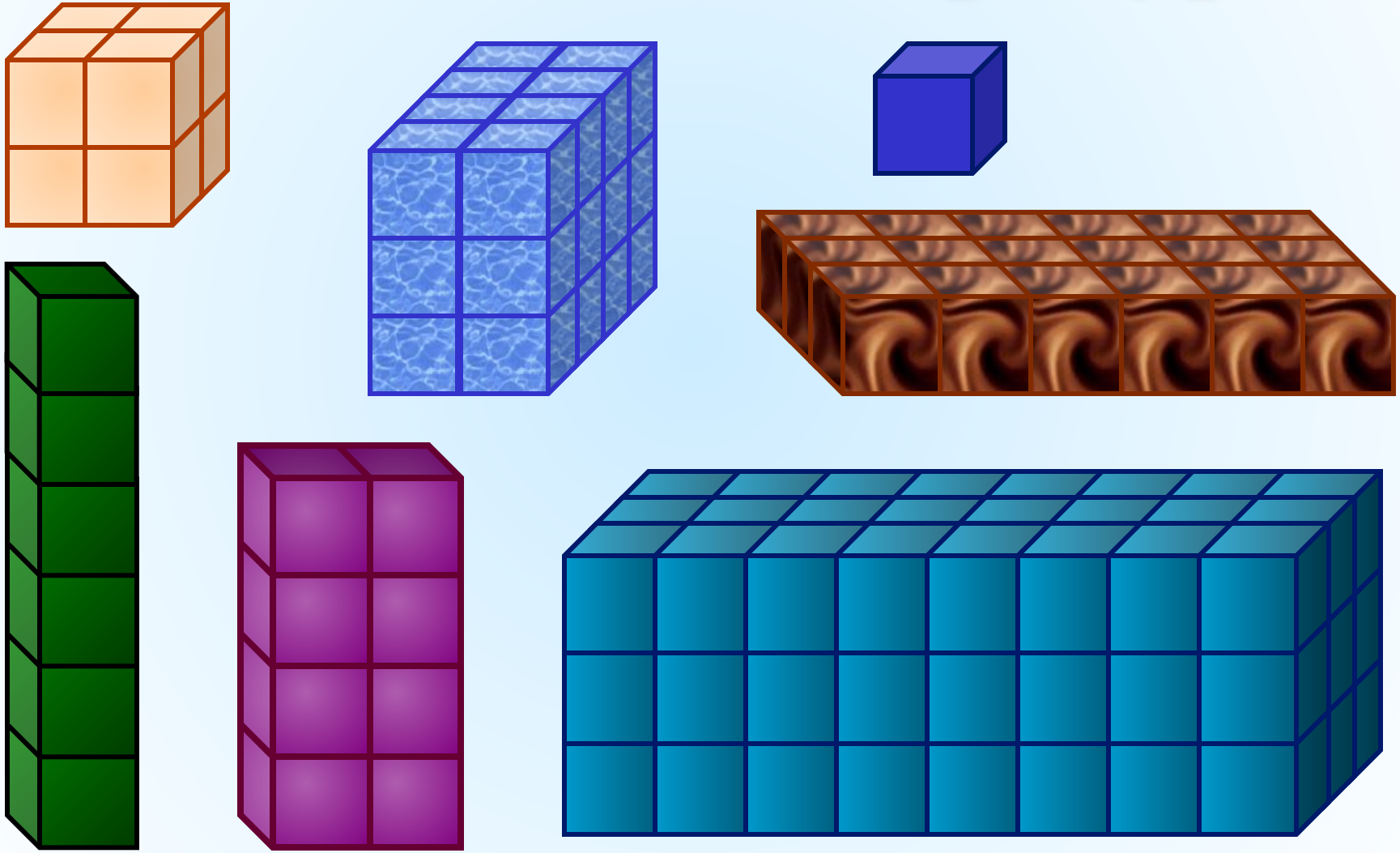

Проверь себя:

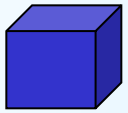

1) V=1

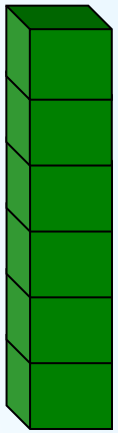

2) V=6

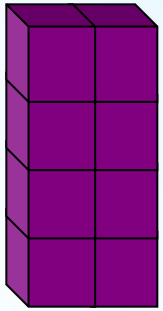

3) V=8

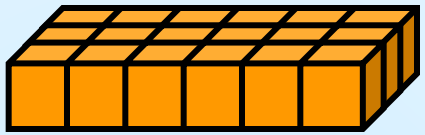

4)

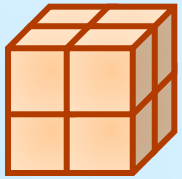

V=18

5) V=8

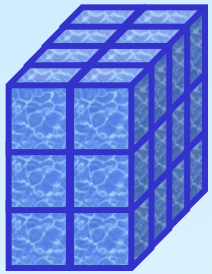

6)

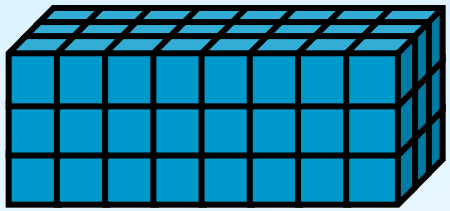

V=24

7) V=72

Соотношения между единицами измерения величин.

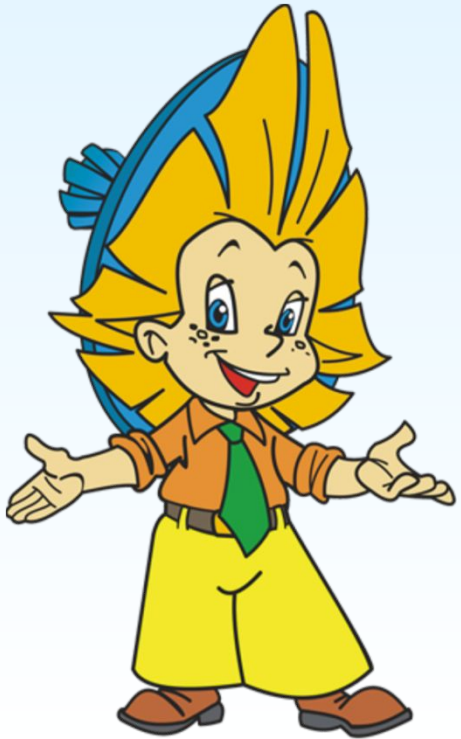

$км^3 \xrightarrow{\times 1\,000\,000\,000} м^3 \xrightarrow{\times 1000} дм^3 \xrightarrow{\times 1000} см^3 \xrightarrow{\times 1000} мм^3$

$км^3 \xleftarrow{: 1\,000\,000\,000} м^3 \xleftarrow{: 1000} дм^3 \xleftarrow{: 1000} см^3 \xleftarrow{: 1000} мм^3$

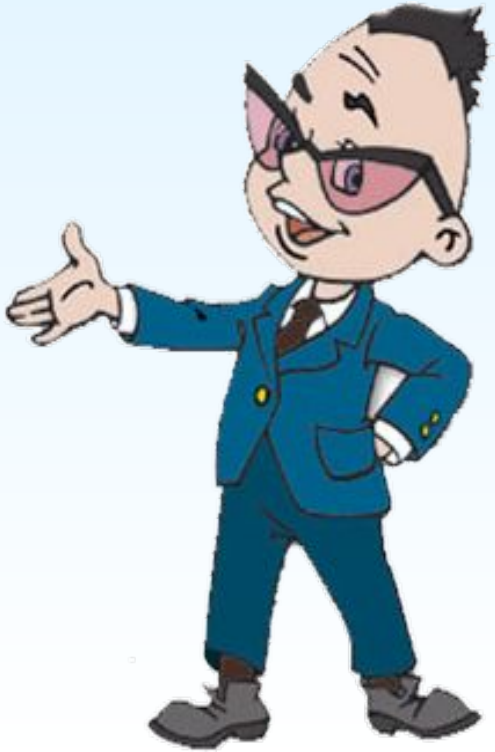

Выполним задания:

№ 1.

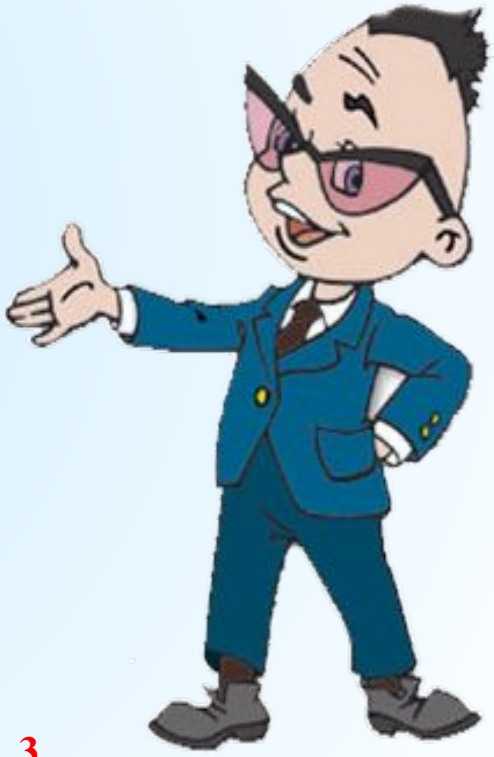

Используя формулу $V = S_{осн.} \cdot h$, найдите неизвестную величину:

$S_{осн.}$ ($м^2$)	1,2	6	1,3
h (м)	4	0,6	0,2
V ($м^3$)	4,8	3,6	0,26

№ 2.

Выразите в $м^3$:

а) 2 $дм^3$ = (2 : 1 000) $м^3$ = 0,005 $м^3$

б) 13 $см^3$ = (13 : 1 000 000) $м^3$ = 0,000016 $м^3$

в) 0,000297 $км^3$ = (297 · 1 000 000 000) $м^3$ = 297 000 $м^3$

Математический диктант

1 вариант **2 вариант**

№ 1.

Используя формулу $V = S_{осн.} \cdot h$, найдите неизвестную величину:

Sосн.(м^2)	19	6	
h (м)	4		0,3
V (м^3)		5,4	0,42

Sосн.(м^2)	18		7
h (м)	4	0,4	
V (м^3)		0,52	5,6

№ 2.

Выразите в м^3:

а) 5 дм^3 =

б) 16 см^3 =

в) 0,000571 км^3 =

а) 4 дм^3 =

б) 18 см^3 =

в) 0,000392 км^3 =

Проверка. Слайд для учителя.

1 вариант

2 вариант

1.

Используя формулу $V = S_{осн.} \cdot h$, найдите неизвестную величину:

$S_{осн.}$ (м^2)	19	6	1,4
h (м)	4	0,9	0,3
V (м^3)	76	5,4	0,42

$S_{осн.}$ (м^2)	18	1,3	7
h (м)	4	0,4	0,8
V (м^3)	72	0,52	5,6

2.

Выразите в м^3:

а) 5 дм^3 = 0,005 м^3

б) 16 см^3 = 0,000016 м^3

в) 0,000571 км^3 = 571 000 м^3

а) 4 дм^3 = 0,004 м^3

б) 18 см^3 = 0,000018 м^3

в) 0,000392 км^3 = 392 000 м^3