Государственное образовательное бюджетное учреждение для детей-сирот и детей,
оставшихся без попечения родителей, специальная (коррекционная) школа-интернат № 5
для детей-сирот и детей, оставшихся без попечения родителей, с ограниченными возможностями здоровья,
пгт.Новобурейский

Тема: «КОНУС»

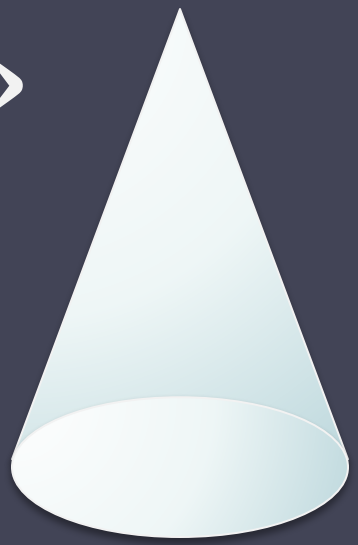

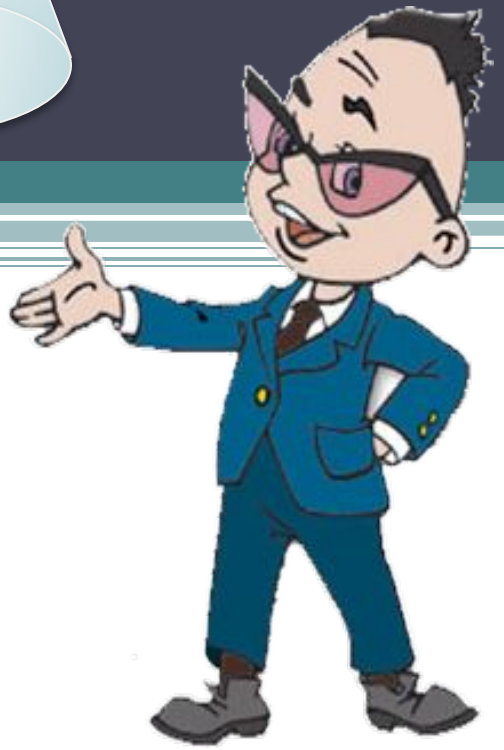

Выполнила учитель
математики:
Лысенко Татьяна
Авхалтдиновна

Цель урока:

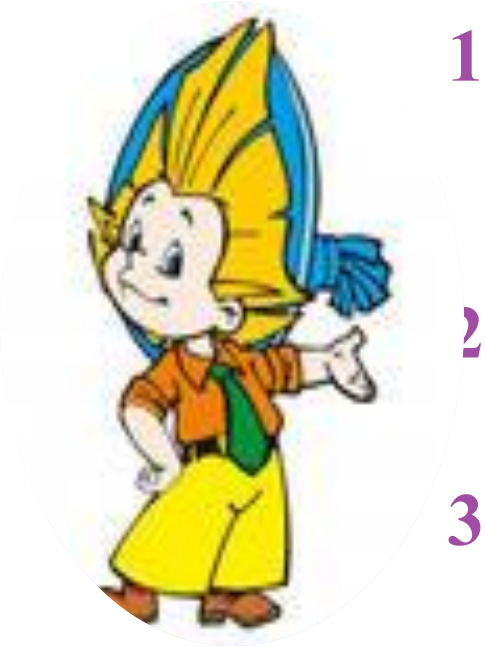

1. **Познакомиться с понятием конус как геометрическое тело.**
2. **Рассмотреть основные элементы конуса.**
3. **Научиться различать полный и усеченный конусы.**

Как называются тела, изображенные на рисунке?

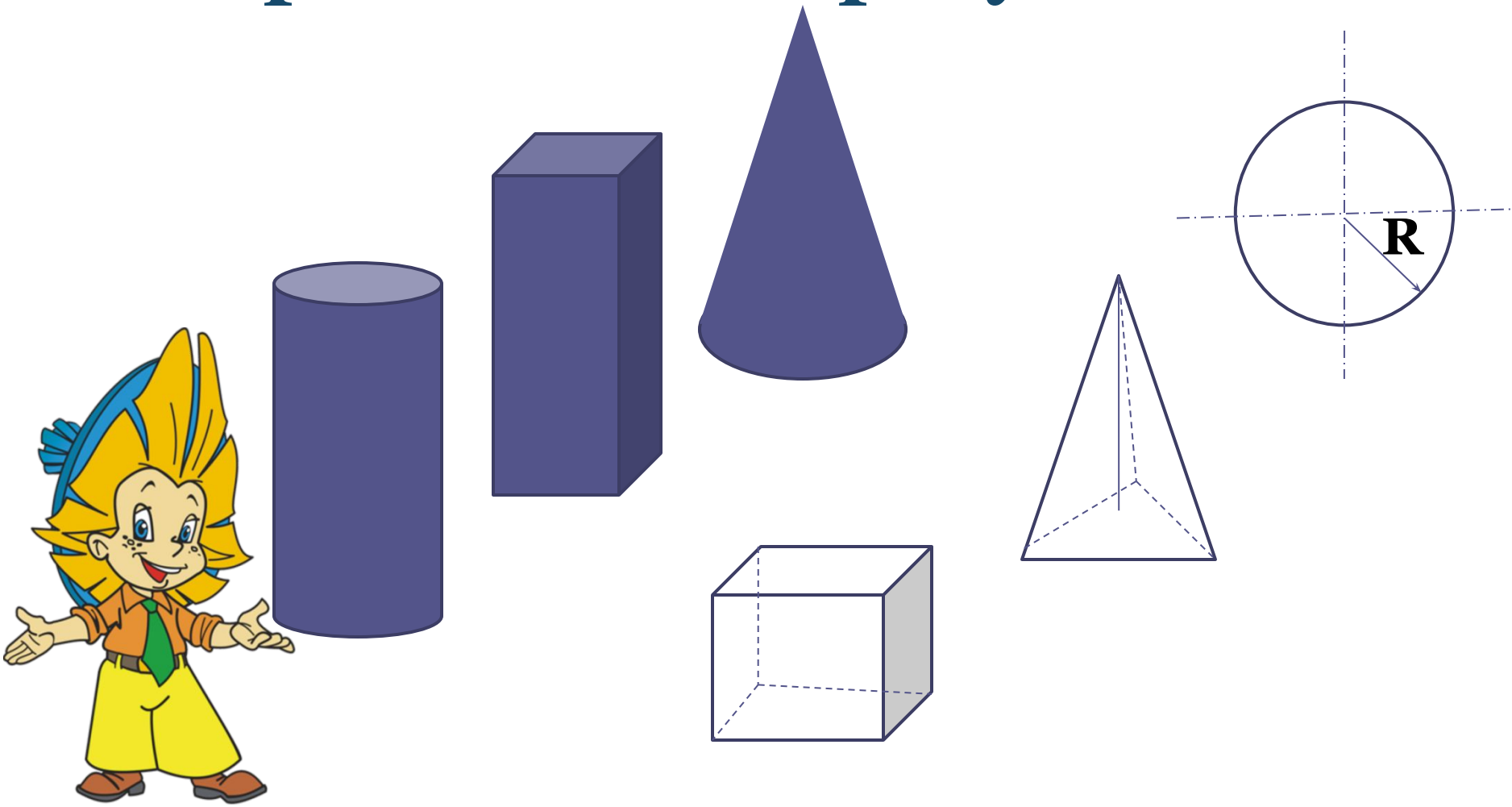

1. Понятие конус как геометрическое тело.

Какую геометрическую форму напоминают эти предметы?

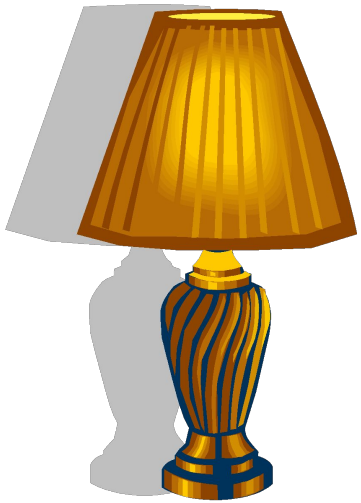

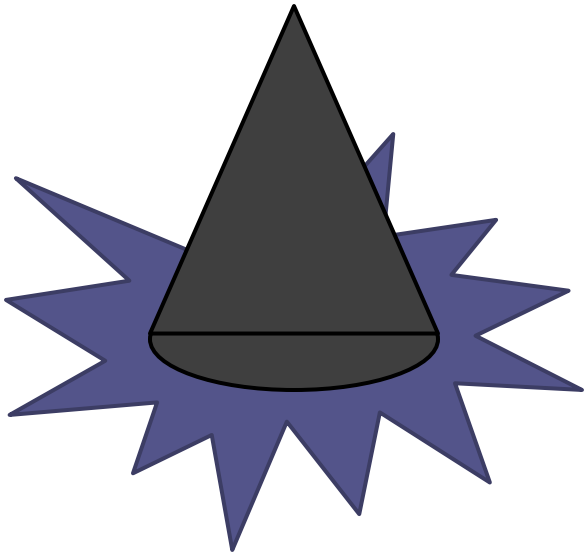

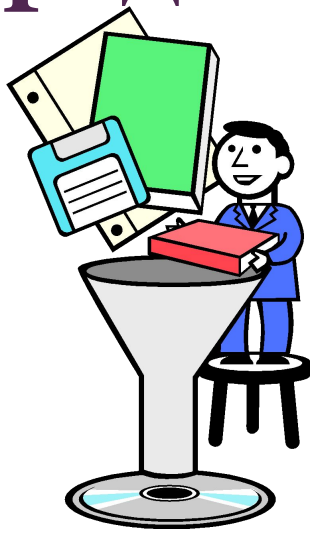

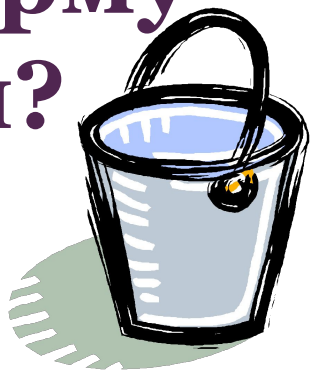

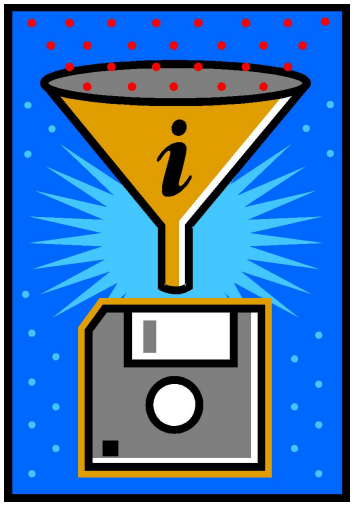

Рассмотрите рисунок.

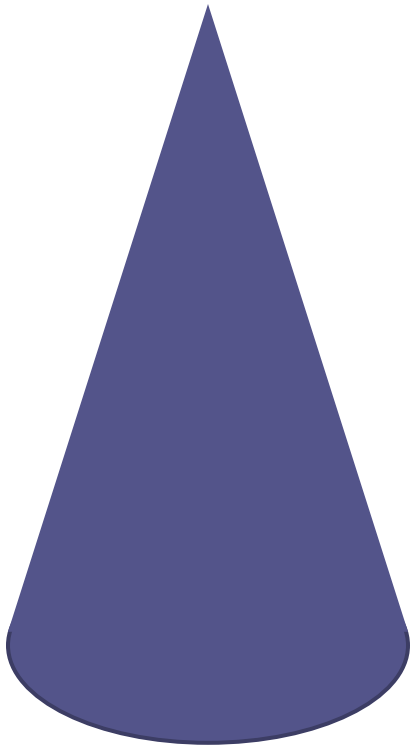

Полный конус

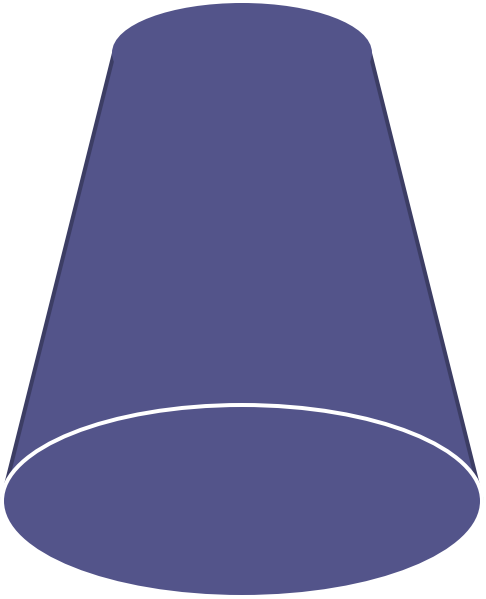

Усечённый конус

2. Основные элементы конуса.

Полный конус:

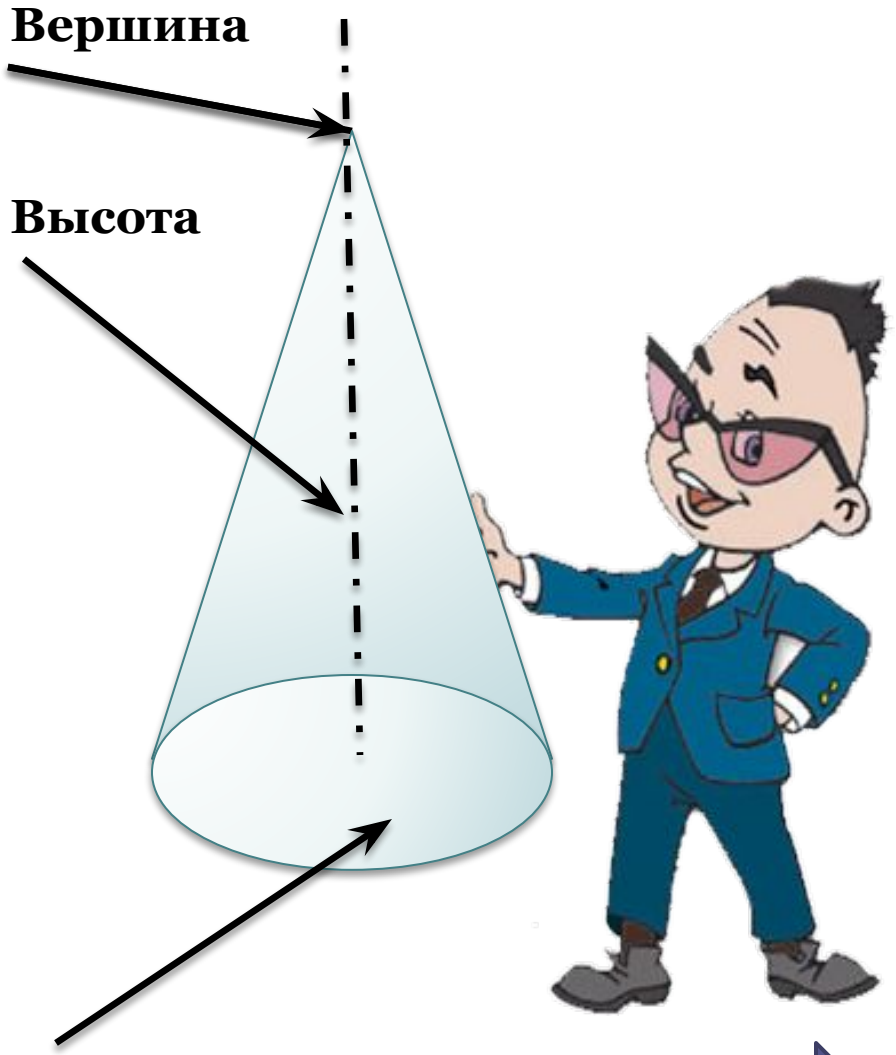

Полный конус имеет:

- основание;
- полную и боковую поверхности;
- вершину;
- высоту.

Усечённый конус:

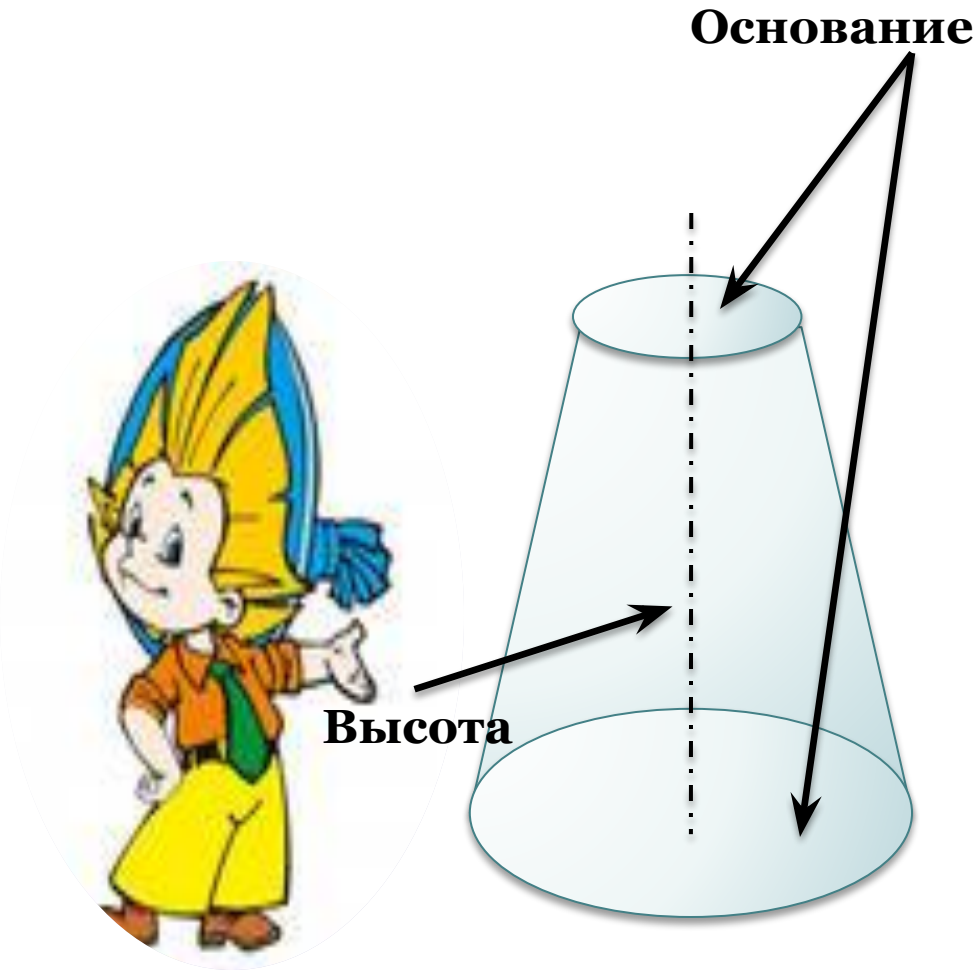

Усечённый конус имеет:

- **два основания – верхнее и нижнее;**
- **высоту;**
- **полную и боковую поверхности.**

Основания конусов - круги.

- **Высота** в **полном** конусе – это **отрезок**, который **соединяет вершину с центром круга** (основания).

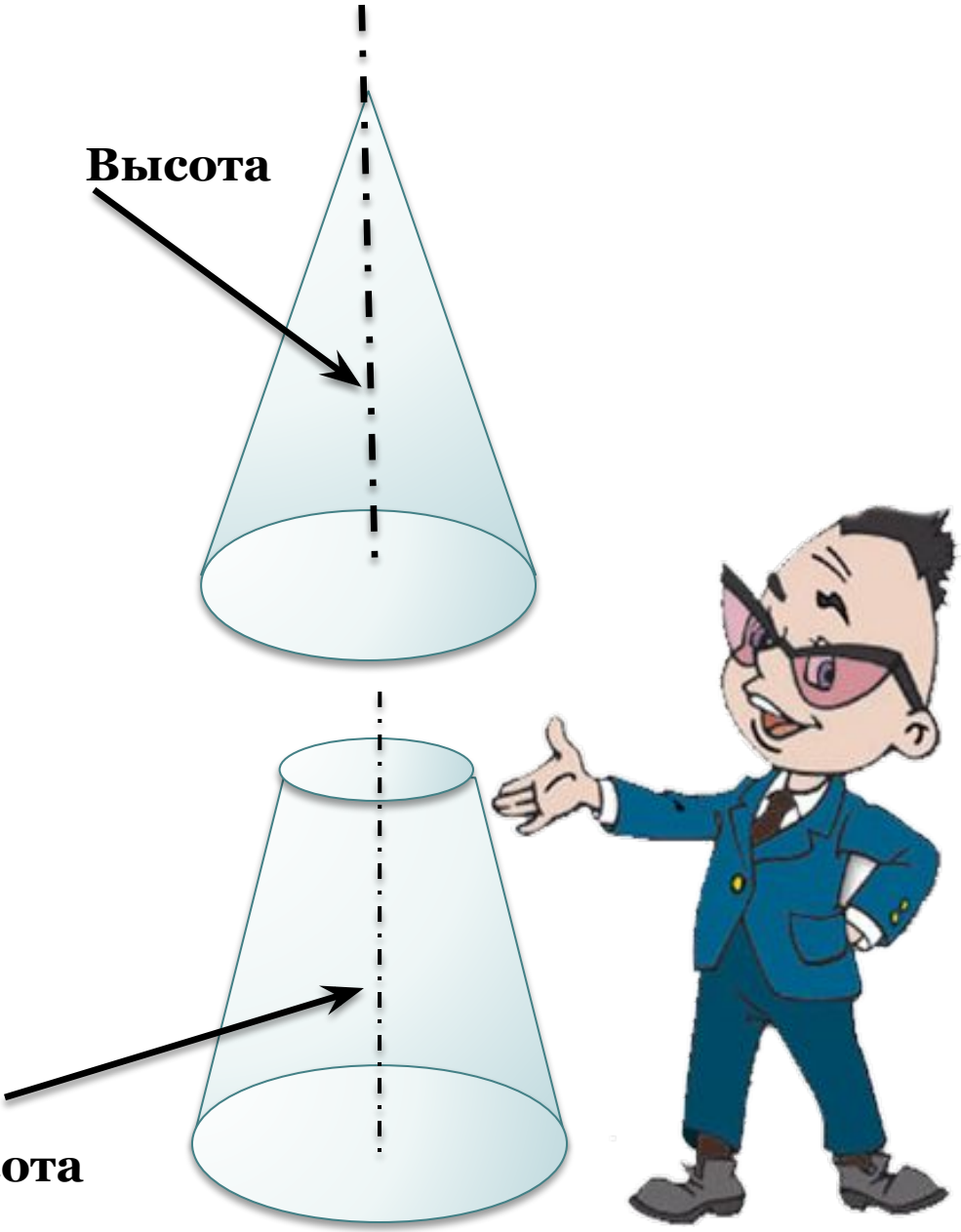

- **Высота** в **усечённом** конусе – это **отрезок**, который **соединяет центры кругов** (нижнего и верхнего оснований).

Физминутка

4. Понятие поверхности конуса.

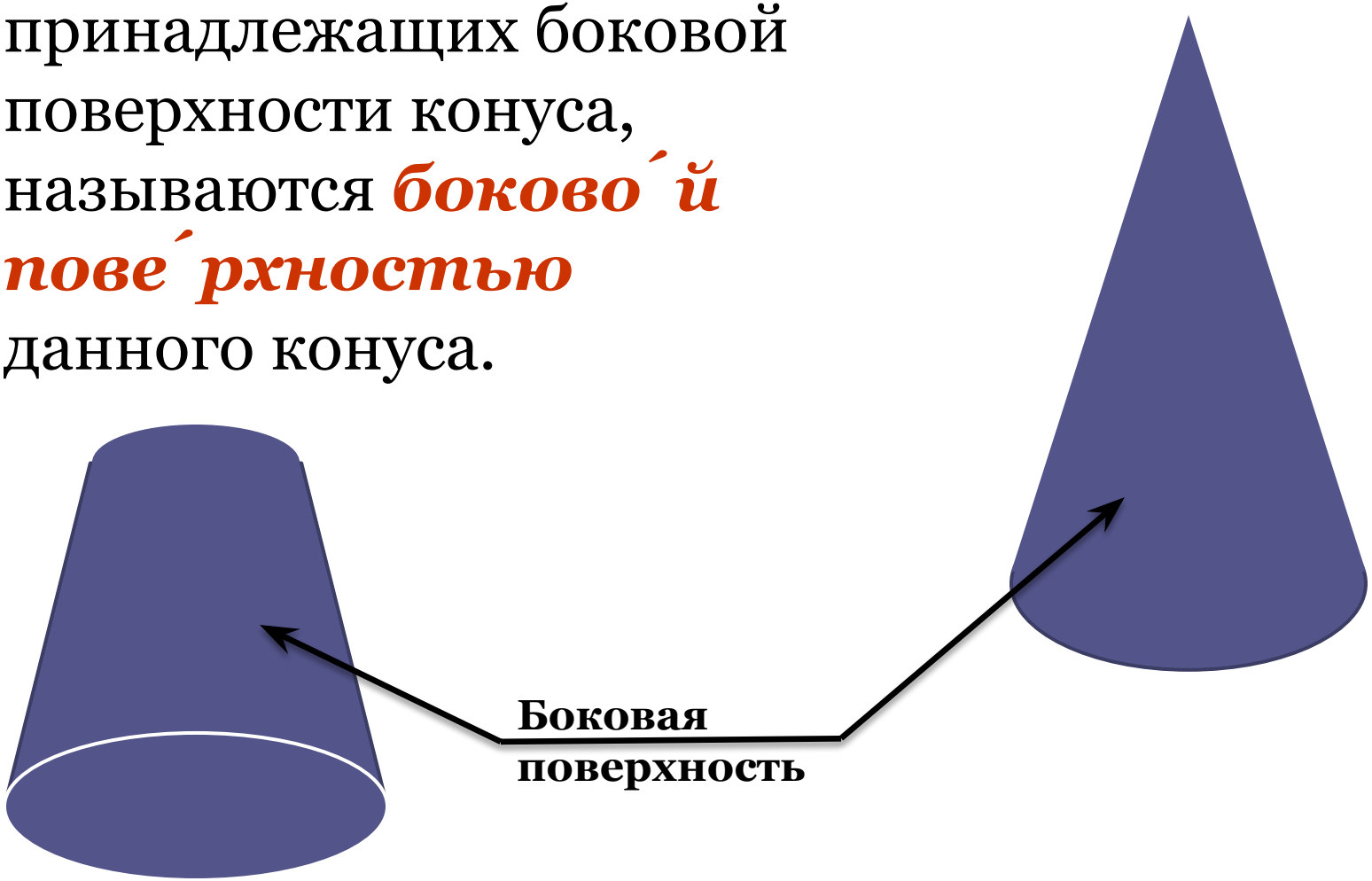

Множество всех точек, принадлежащих боковой поверхности конуса, называются ***боково´й пове´рхностью*** данного конуса.

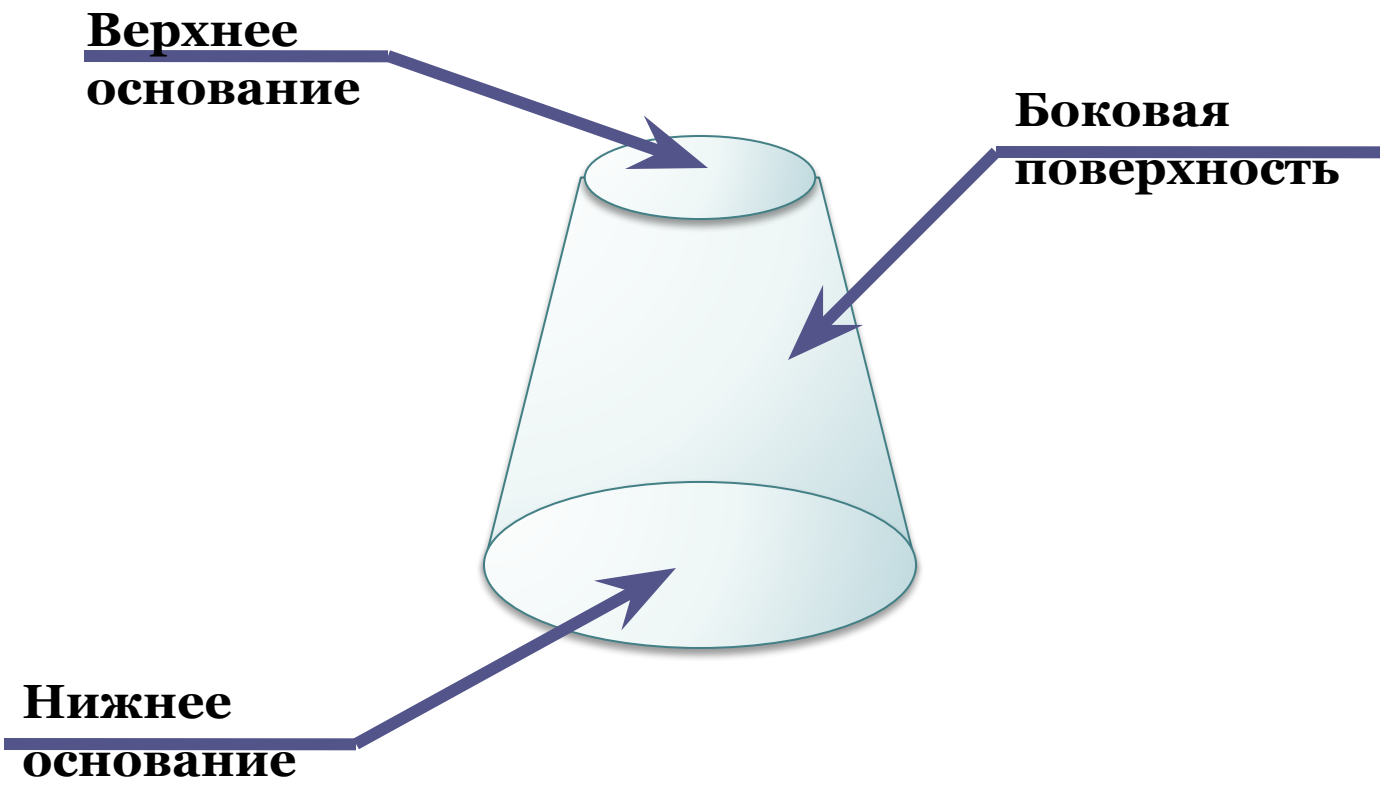

Вывод: **Полную поверхность усеченного конуса составляет боковая поверхность и два основания – верхнее и нижнее.**

Из чего состоит полная поверхность полного конуса?

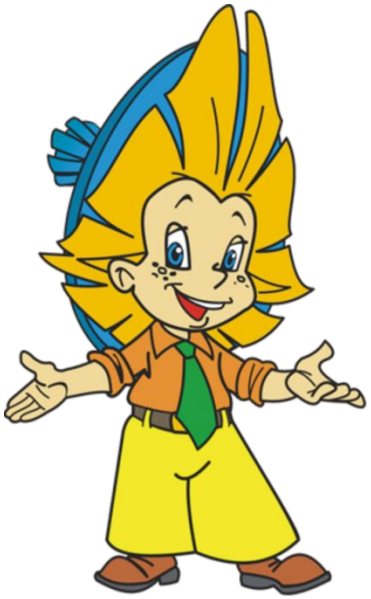

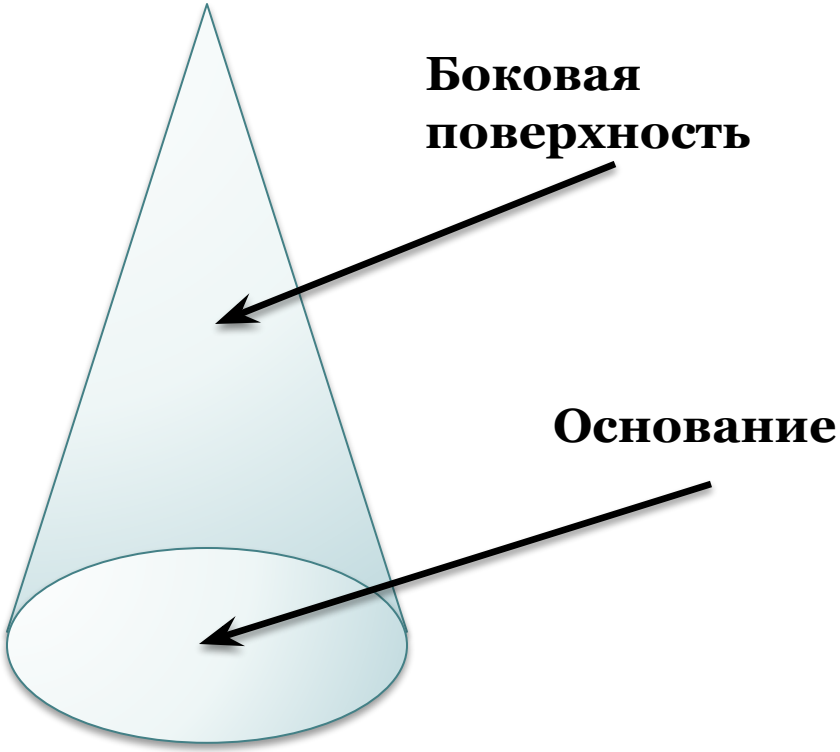

Внимание

Итог урока:

1. Конус как геометрическое тело.
2. Основные элементы конуса.
3. Полная поверхность конуса.

Домашнее задание:

выучить определение полной поверхности полного и усеченного конуса.

Назовите ещё предметы, имеющие форму конуса.

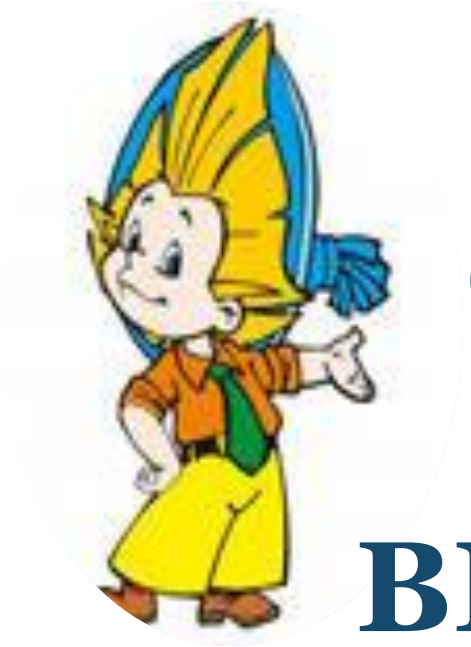

СПАСИБО ЗА ВНИМАНИЕ!

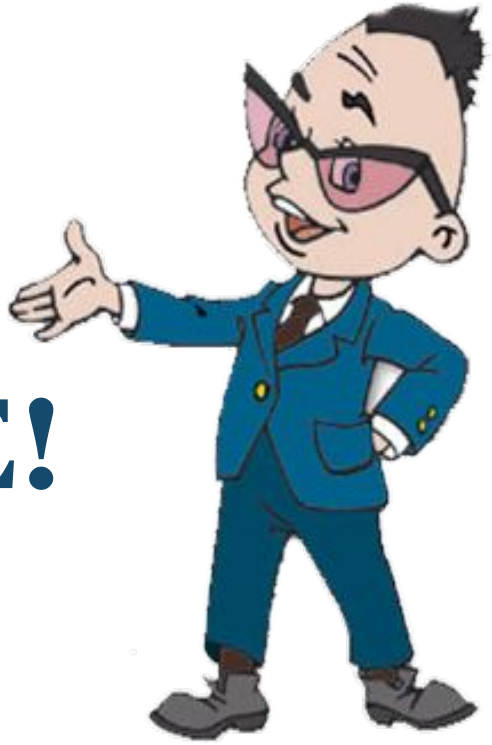