УРОК-СОРЕВНОВАНИЕ

Автор:

Харченко Татьяна Викторовна, учитель математики высшей категории МБОУ ЦСОШ №8, п.Целина, Целинский район, Ростовская область

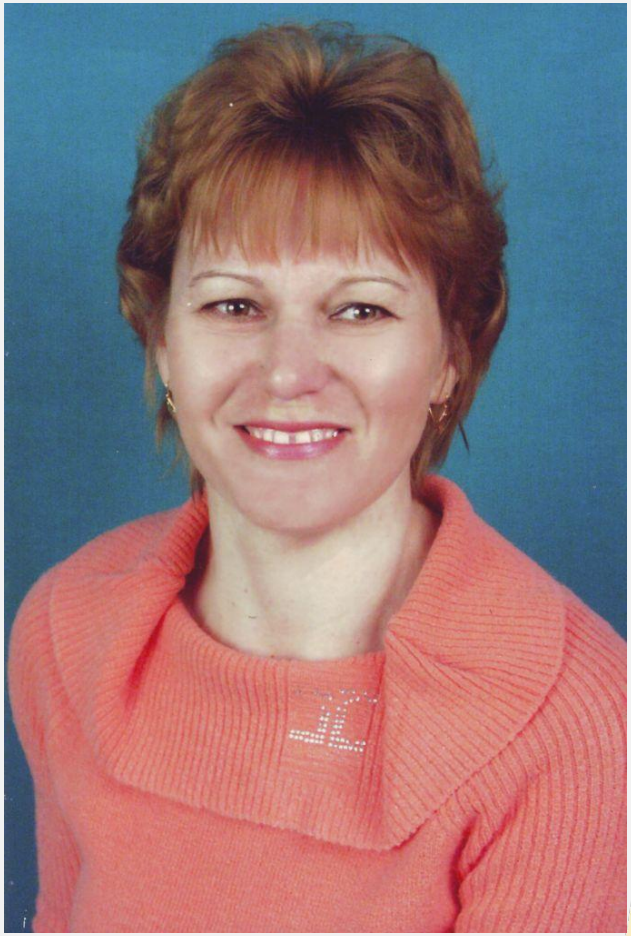

Тема: «Четырехугольники»

Цели урока: проверка знаний по данной теме; развитие практической деятельности при практической работе; развитие творческих способностей, творческого мышления.

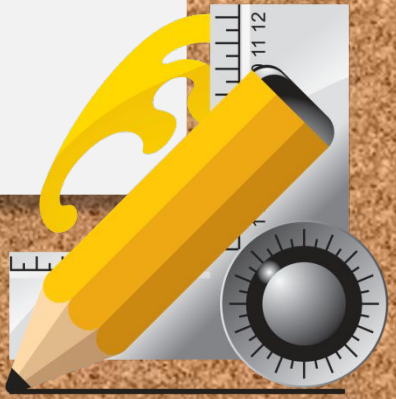

Команды

КОМАНДА «ЗНАТОКИ» - 1 РЯД
КОМАНДА «ГРАМОТЕИ» - 2 РЯД
КОМАНДА «УМНИКИ» - 3 РЯД

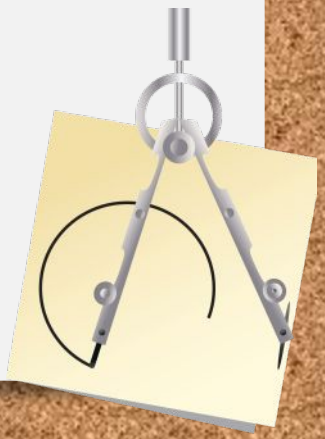

Задание 1

Четырехугольники , у которых противолежащие стороны параллельны.

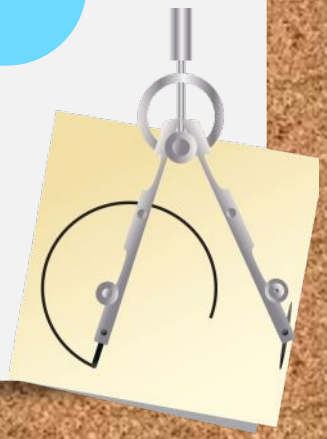

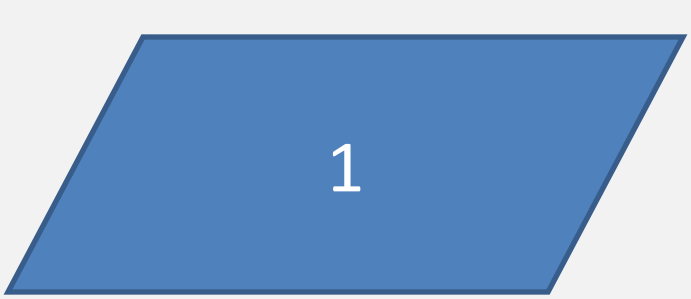
1

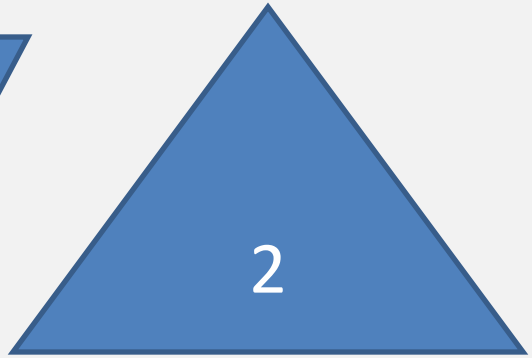
2

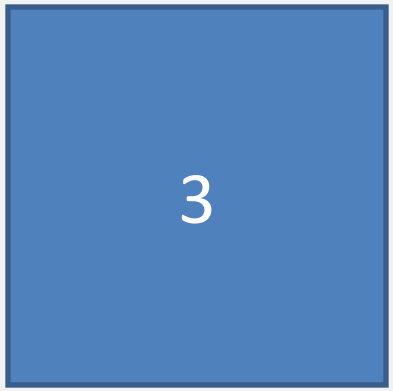
3

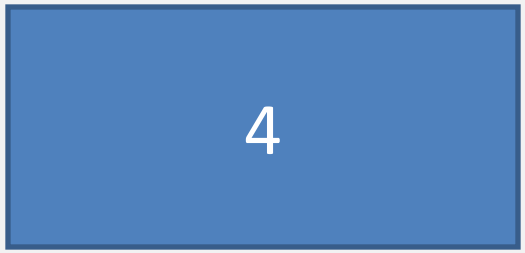
4

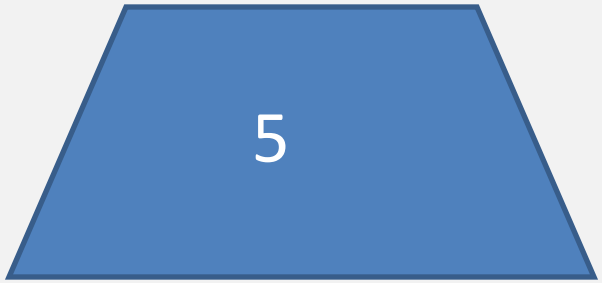
5

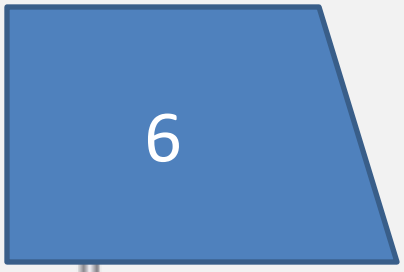
6

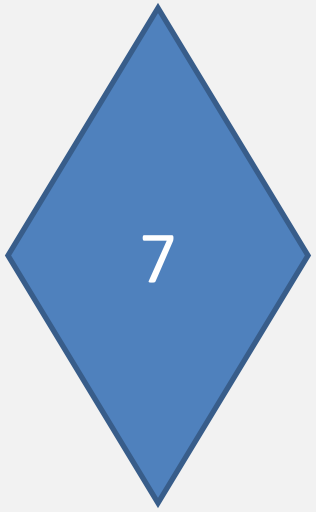
7

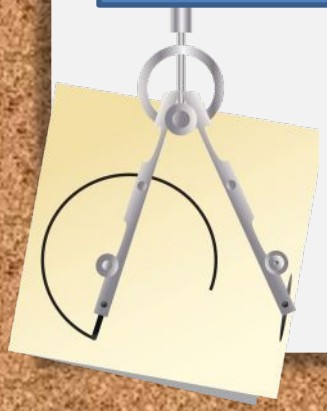

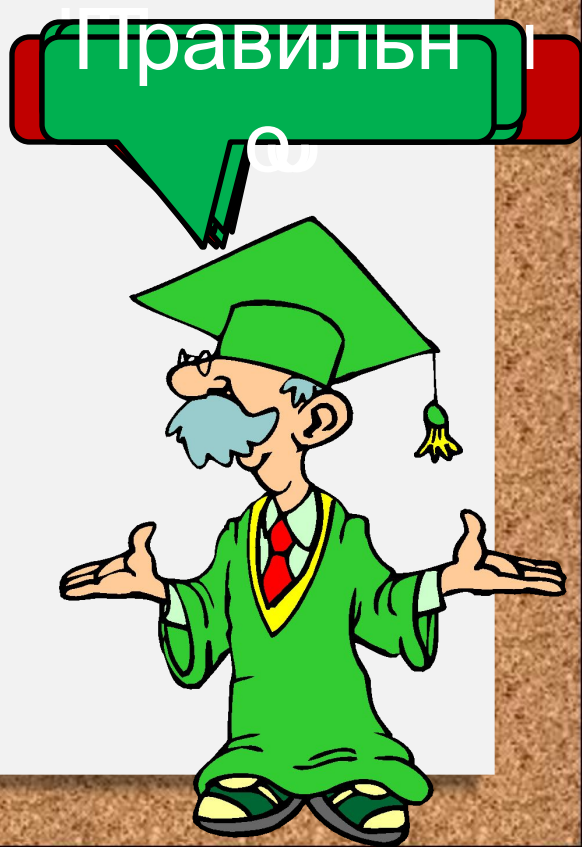
Правильно

Задание 1

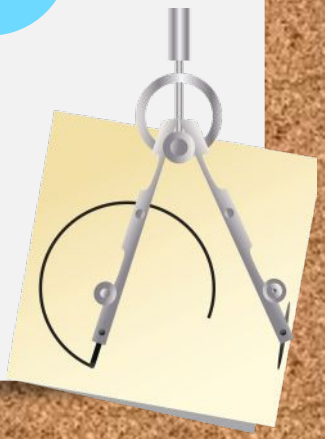

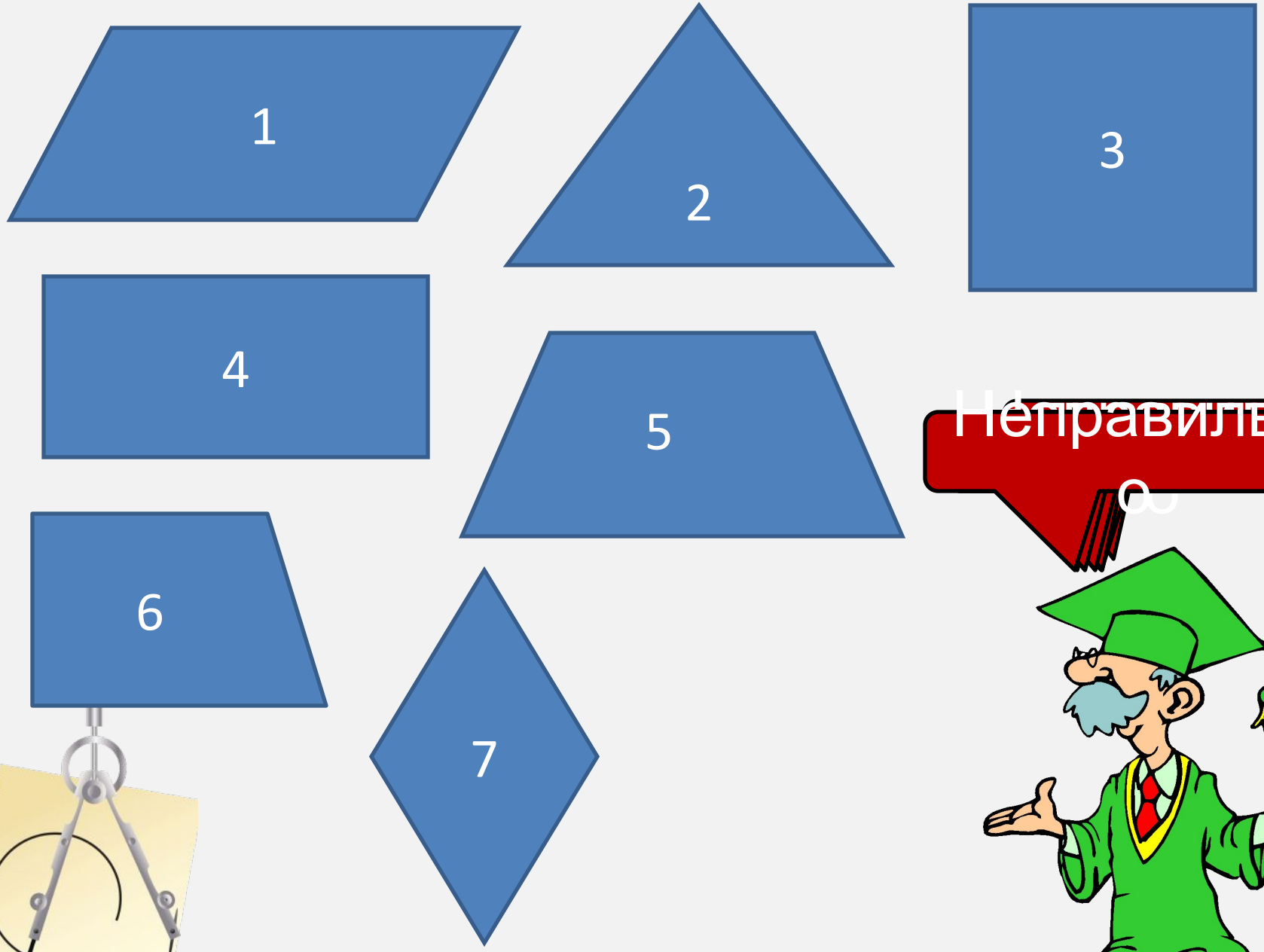

Прямоугольник , у которого все стороны равны.

1
2
3
4
5
6
7

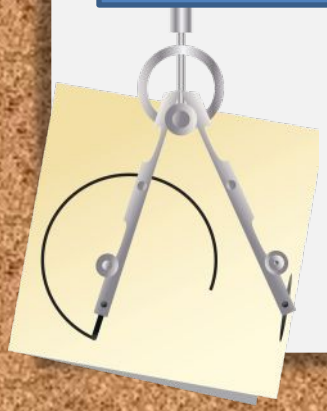

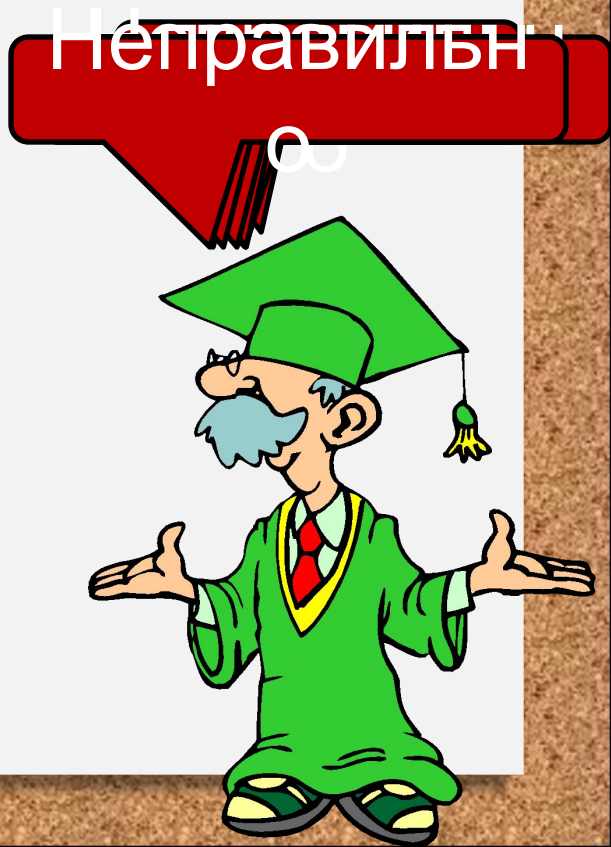
Неправильно

Задание 1

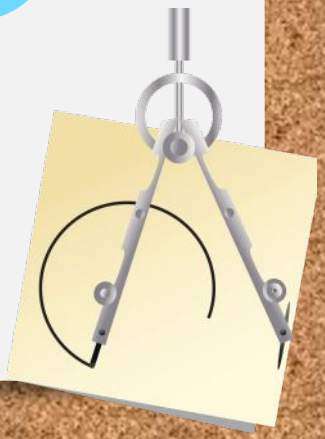

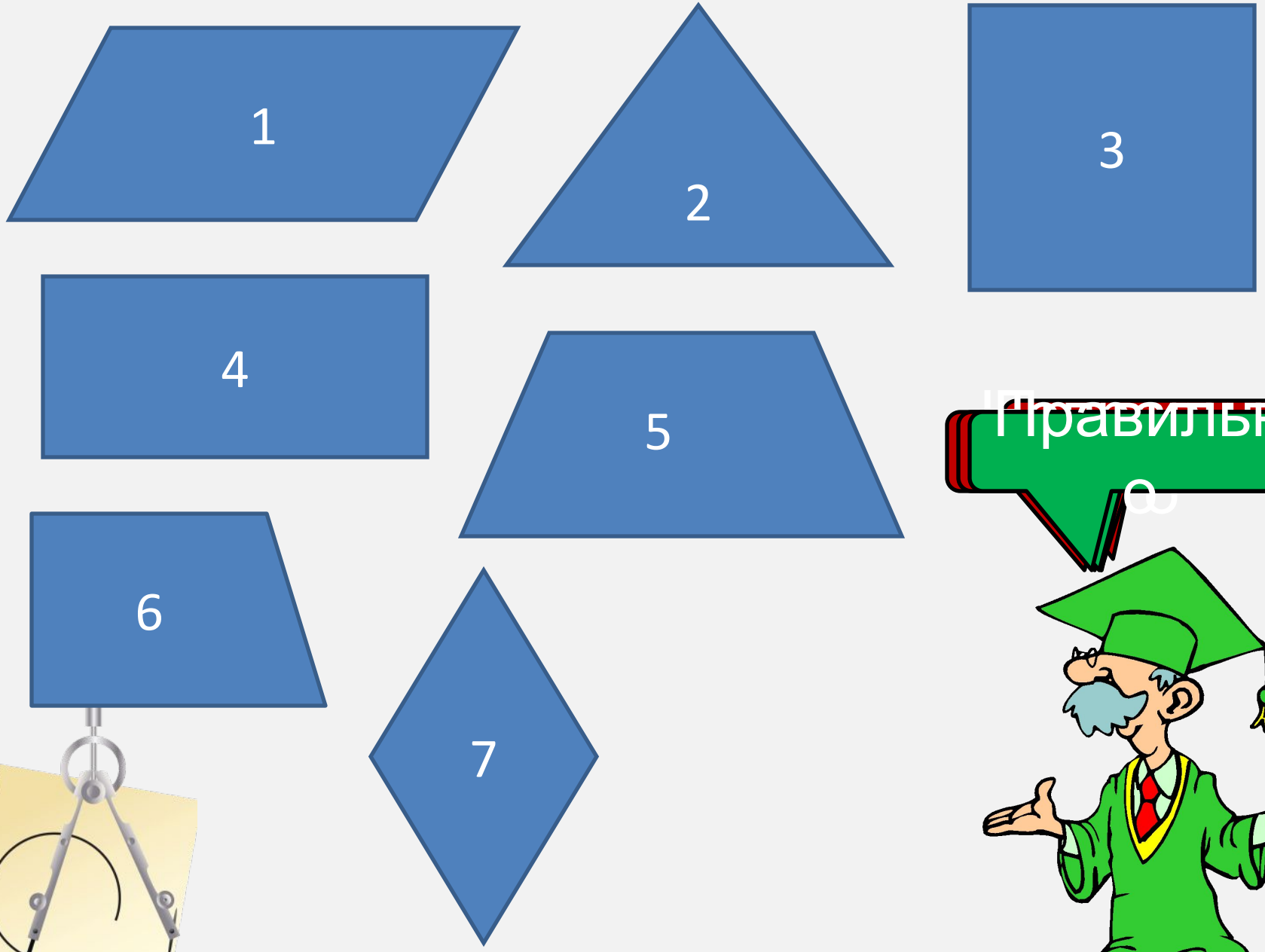

Параллелограмм, у которого все стороны равны.

1
2
3
4
5
6
7

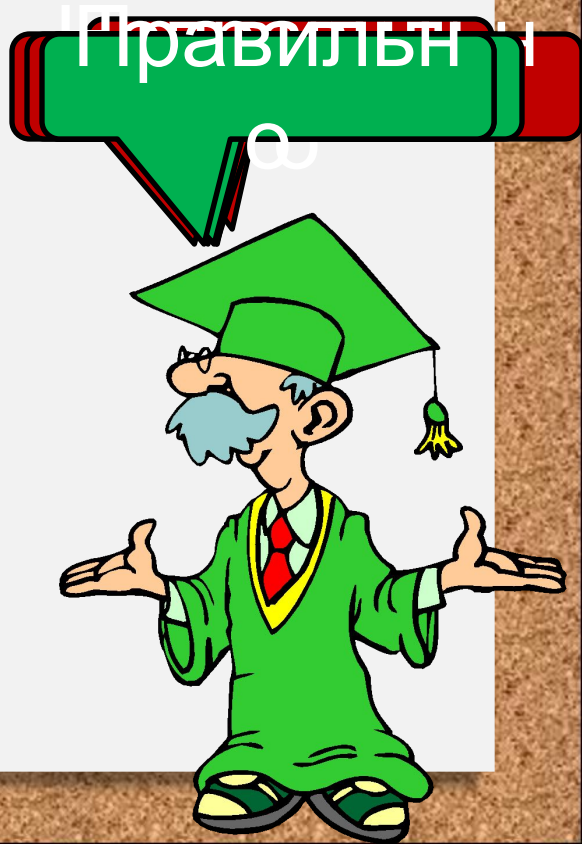
Правильно

Задание 1

Параллелограмм, у которого все углы прямые.

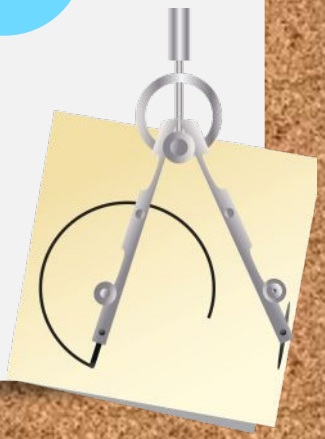

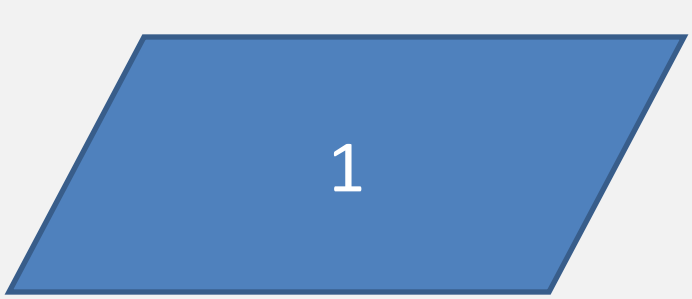
1

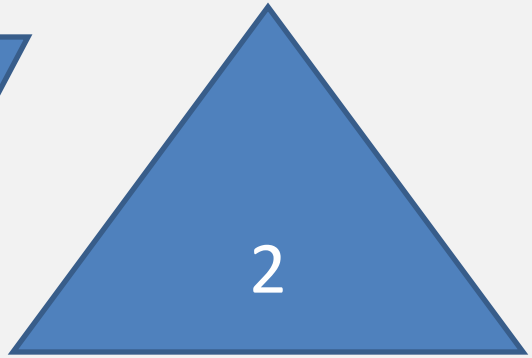
2

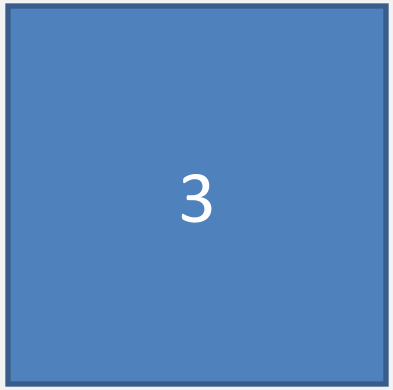
3

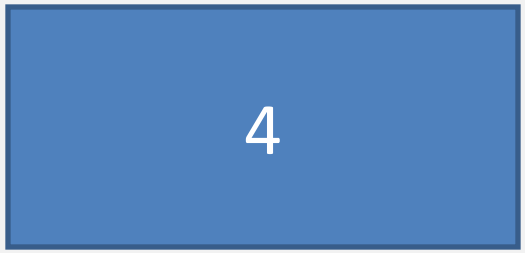
4

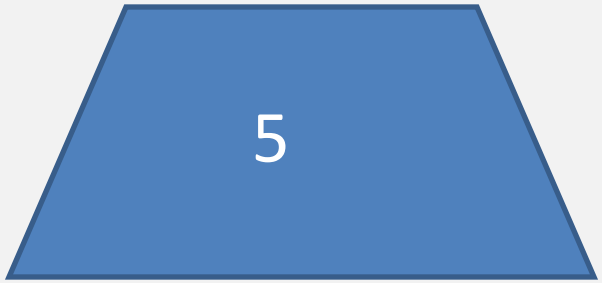
5

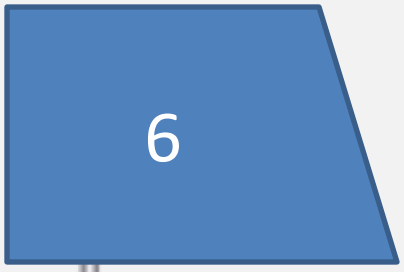
6

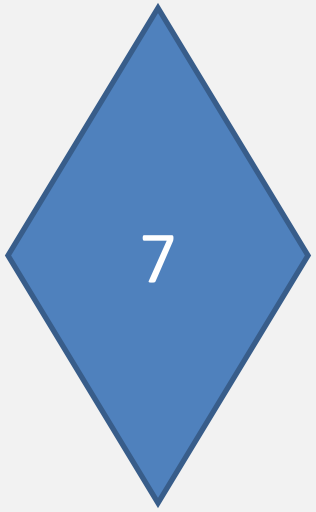
7

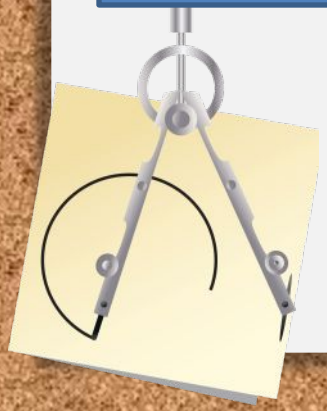

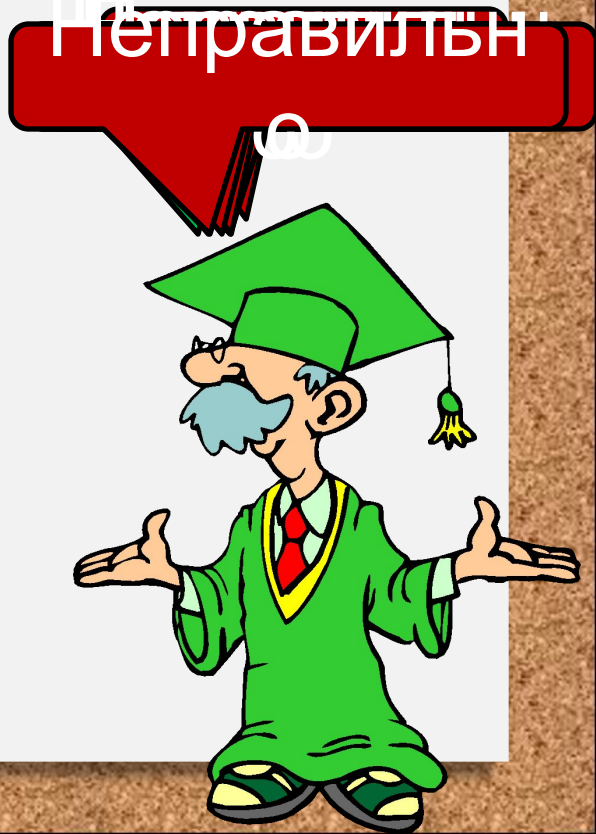
Неправильно

Задание 1

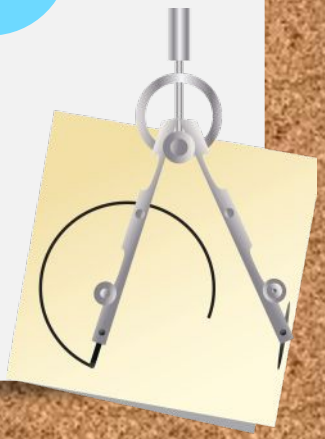

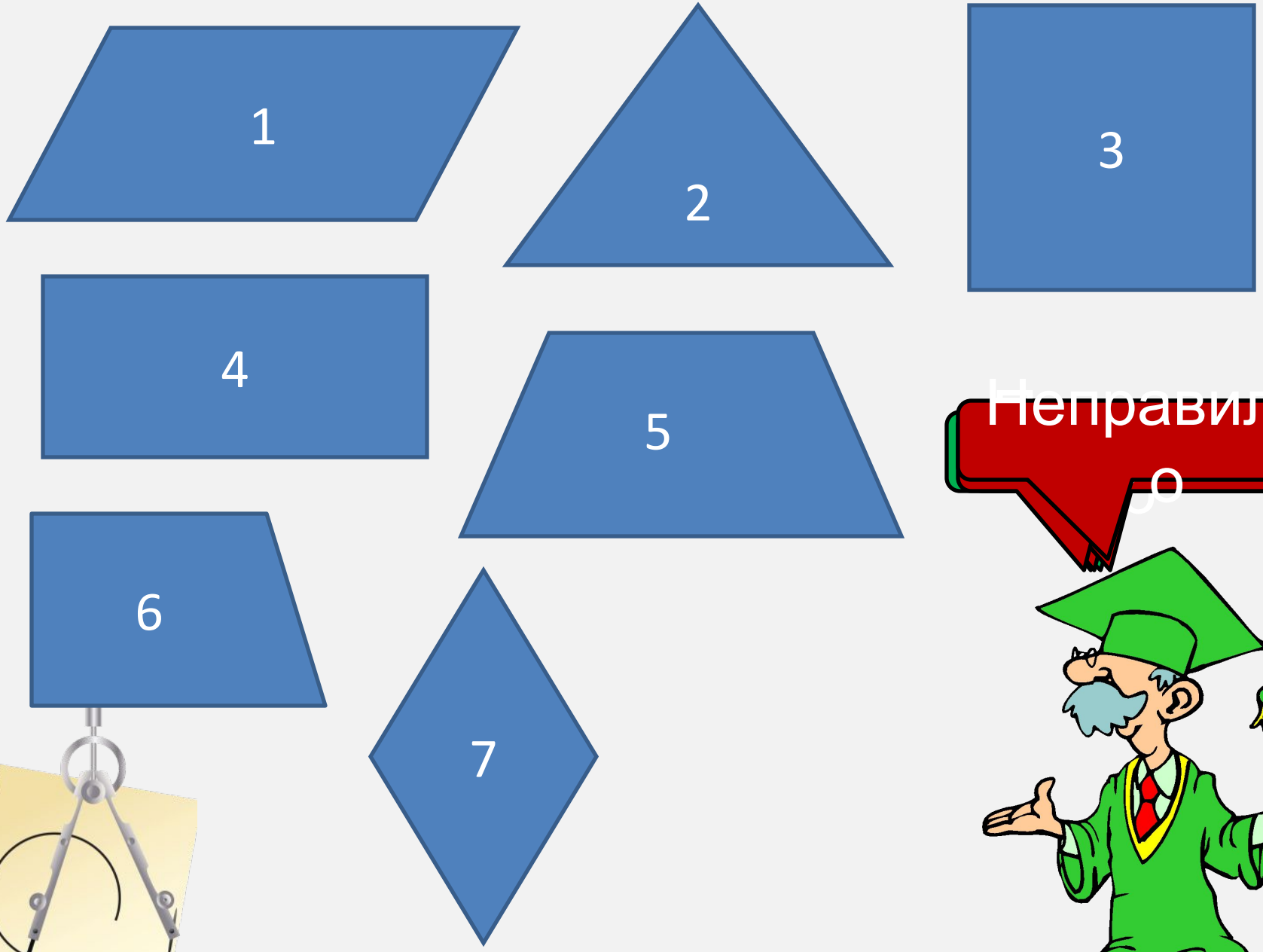

Четырехугольник , у которого только две противолежащие стороны параллельны.

1
2
3
4
5
6
7

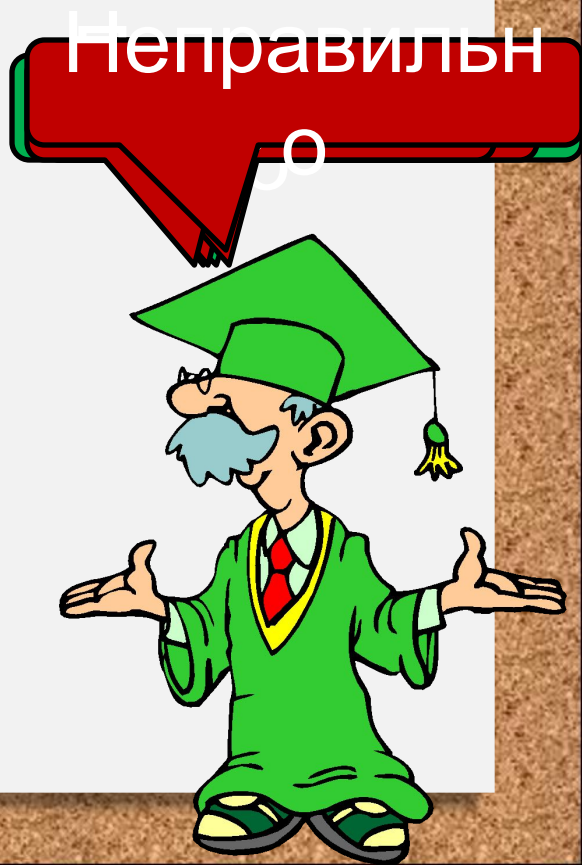
Неправильно

Задание 2

1. В прямоугольнике ABCD диагонали пересекаются в точке O, угол AOB равен 60°. Найти углы, которые образуют диагональ прямоугольника с его сторонами.

2. Стороны четырехугольника, взятые последовательно, пропорциональны числа 2;5;2;5. Периметр четырехугольника равен 42 см. Найти стороны четырехугольника. Определить вид четырехугольника.

3. В параллелограмме ABCD одна из сторон больше другой в два раза. Периметр равен 42 см. BM и DN - высоты параллелограмма (точки M и N соответственно на сторонах AD и BC) Найти стороны параллелограмма. Докажите, что треугольники ABM, NCD равны.

Задание 3

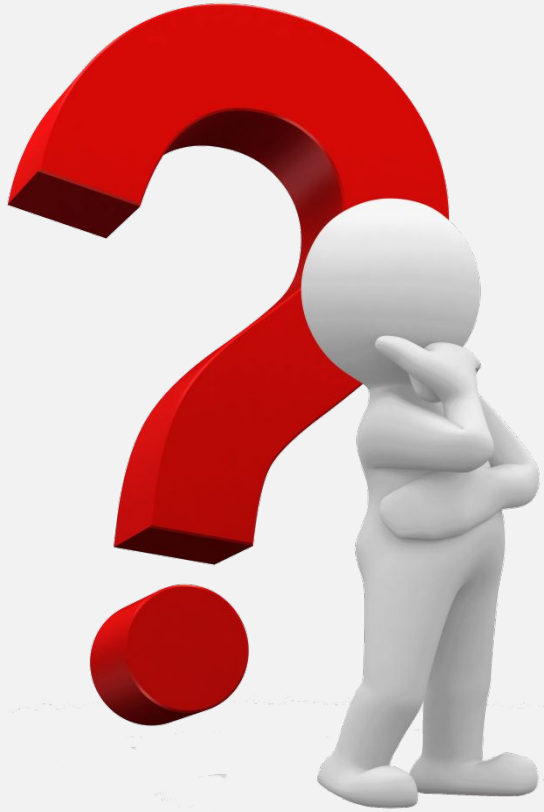

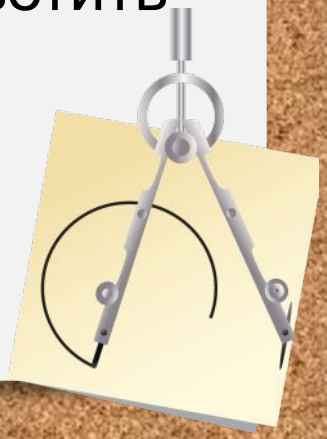

Все по очереди выходят к доске. На первой парте разложены четырехугольники, на которых написаны вопросы. Фигур ровно столько, сколько участников в классе. Каждому необходимо взять четырехугольник , назвать его, прочитать вопрос и ответить на него.

Задание 4

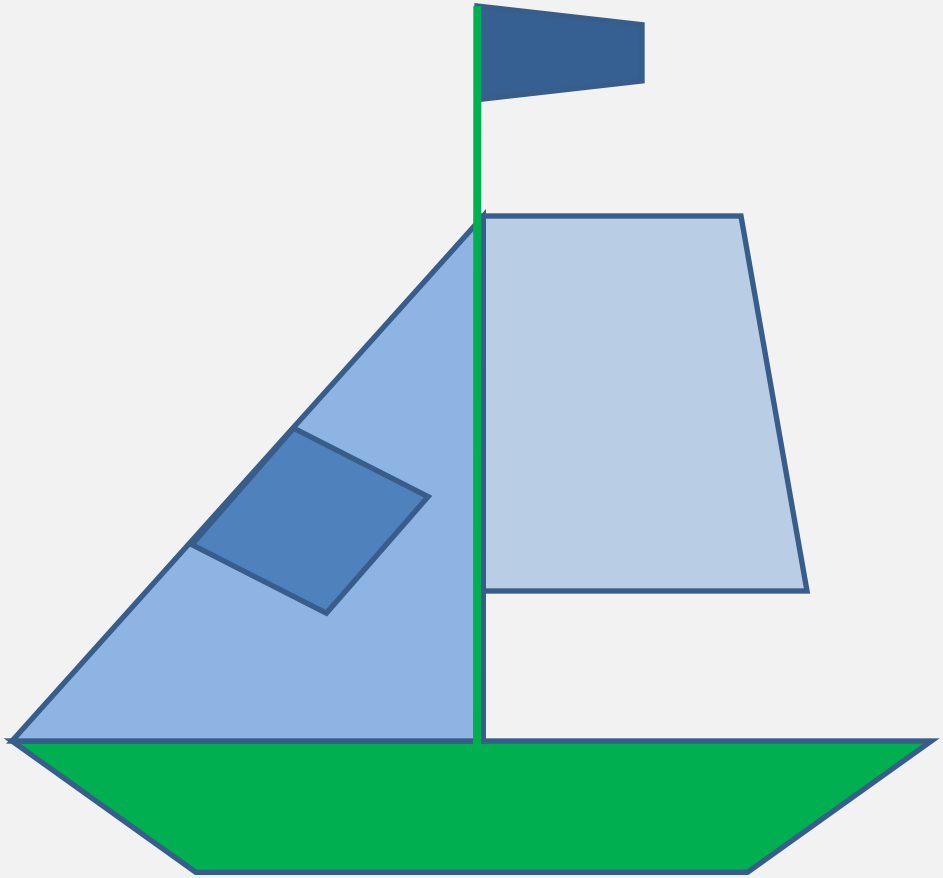

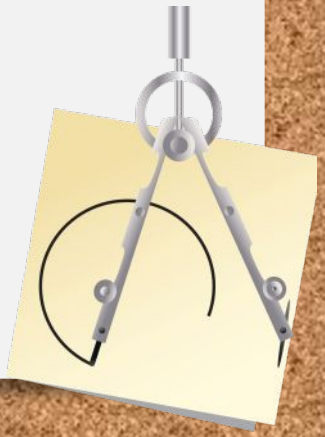

Необходимо у рисунка определить вид четырехугольника и подсчитать их число.

Задание 4

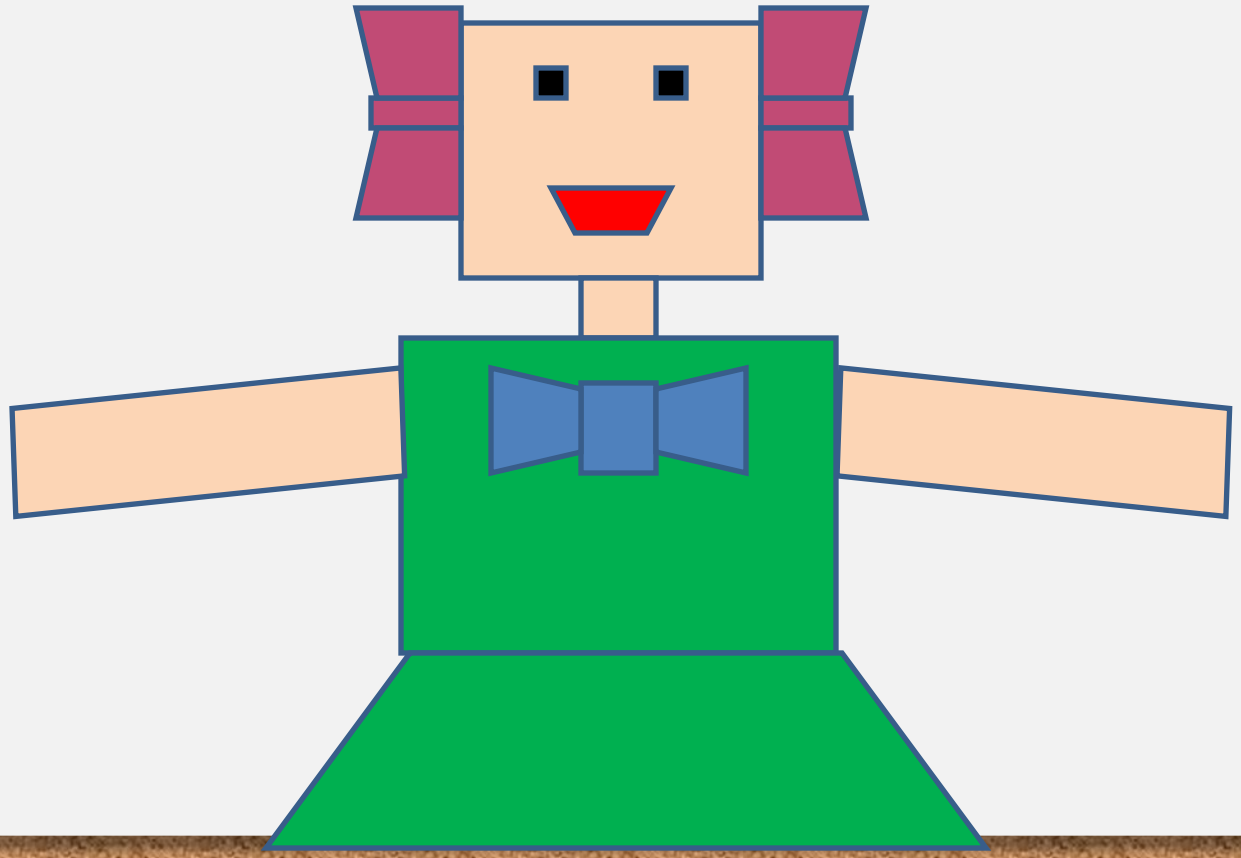

Необходимо у рисунка определить вид четырехугольника и подсчитать их число.

Задание 4

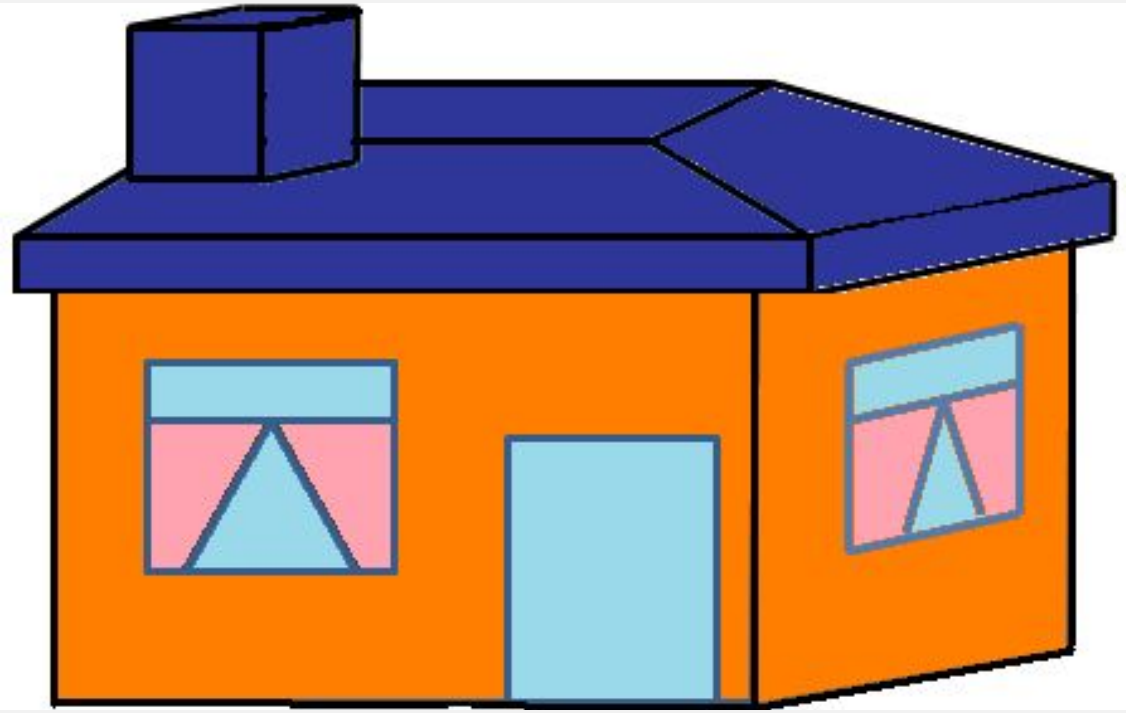

Необходимо у рисунка определить вид четырехугольника и подсчитать их число.

Задание 5

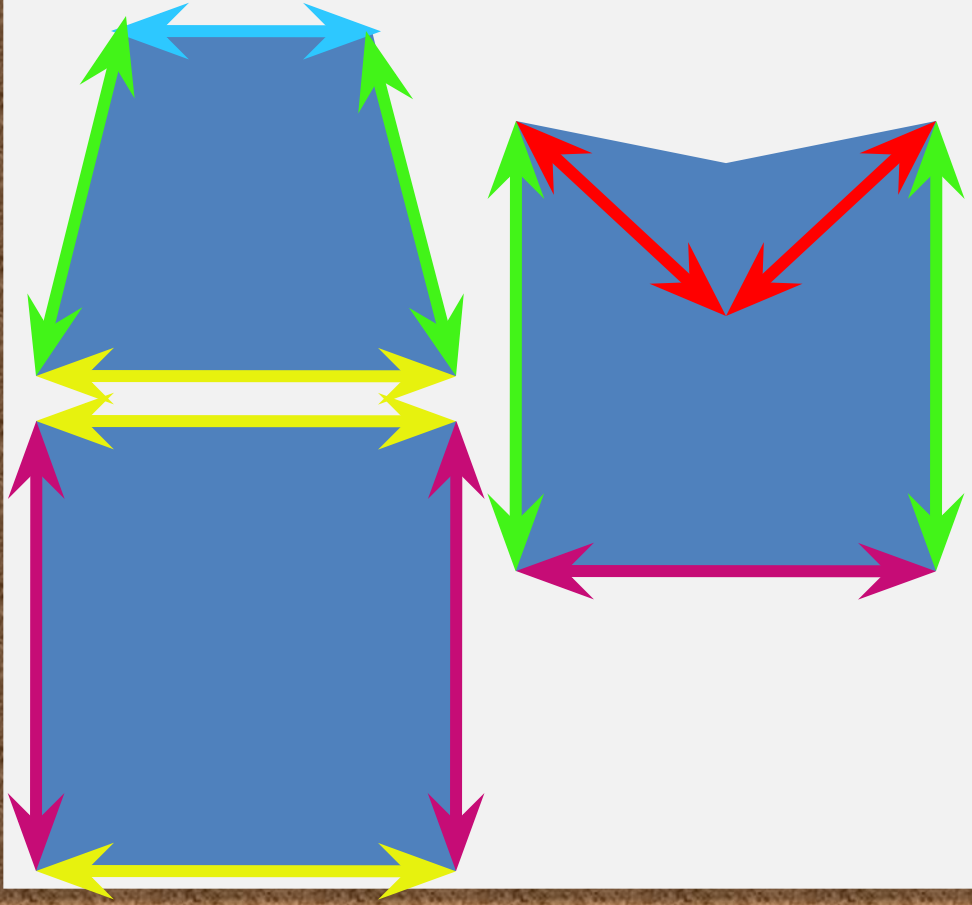

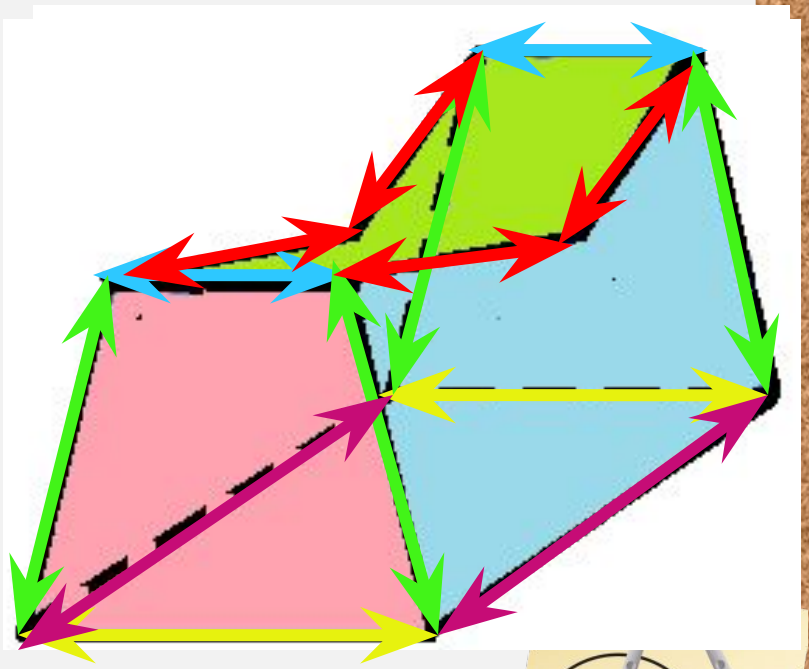

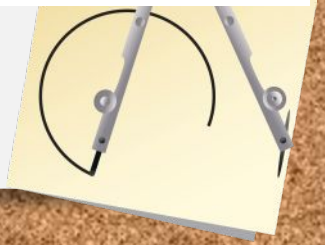

Нарисуй пробку, которая смогла бы закрыть все 3 отверстия

Задание 6

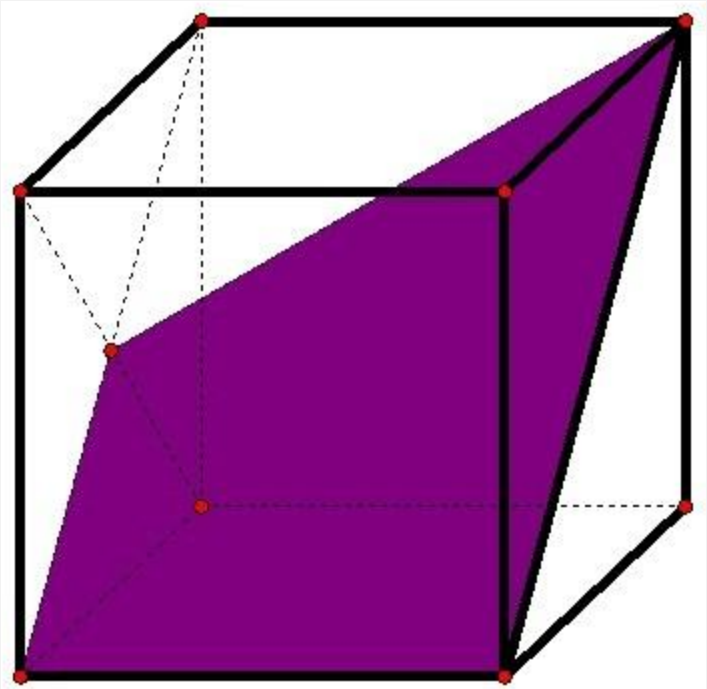

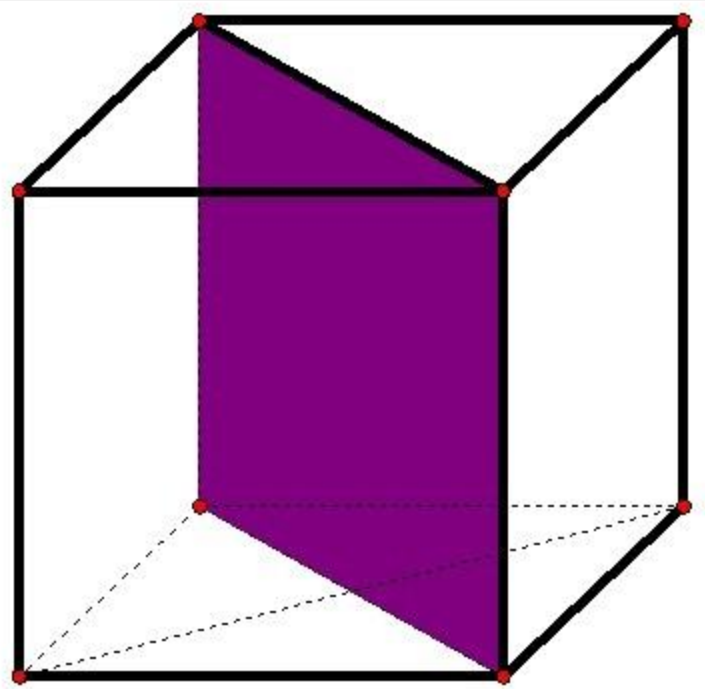

Определи вид заштрихованного четырехугольника

Трапеция

Прямоугольник

Задание 6

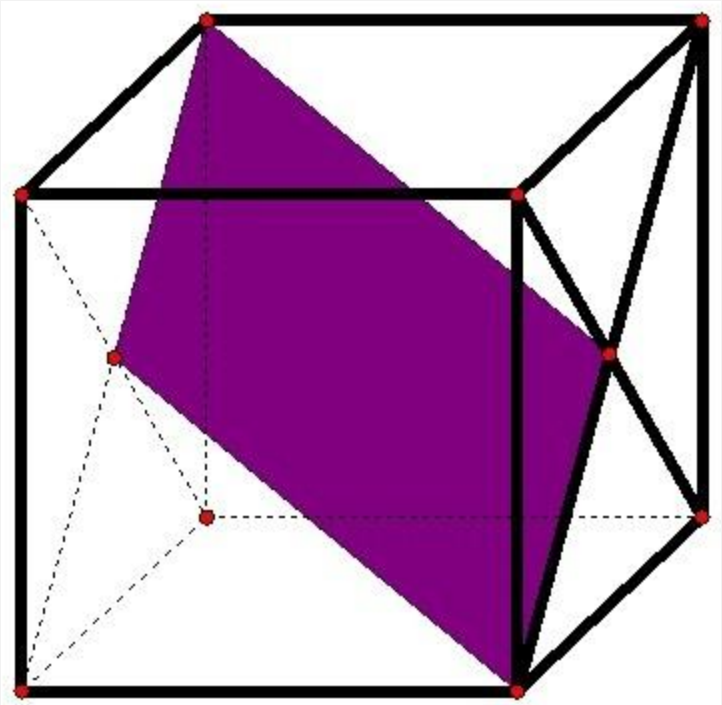

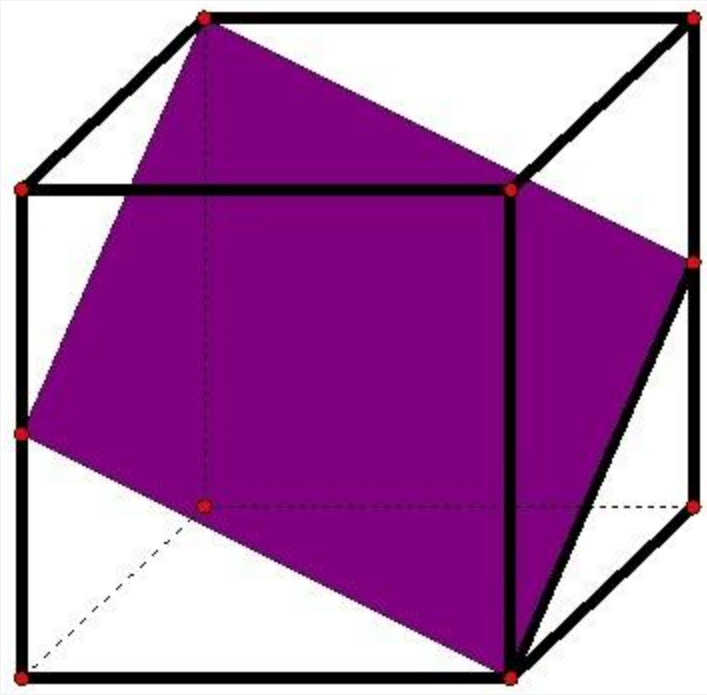

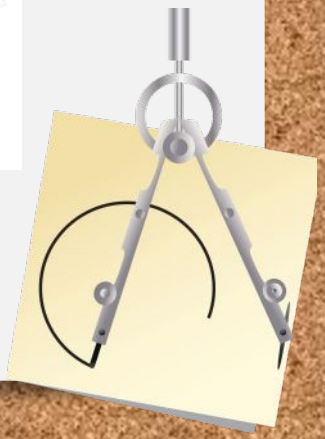

Определи вид заштрихованного четырехугольника

Параллелограмм

Ромб