Муниципальное бюджетное общеобразовательное учреждение
средняя общеобразовательная школа №7г. Минеральные Воды

ПОНЯТИЕ ЦИЛИНДРА

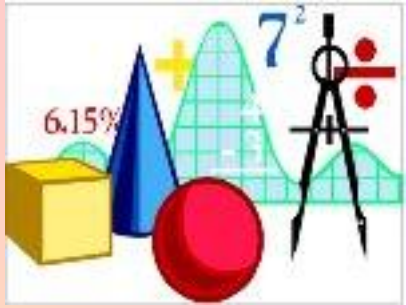

Выполнила:
Саркисянц Л.А
учитель математики

Цели урока:

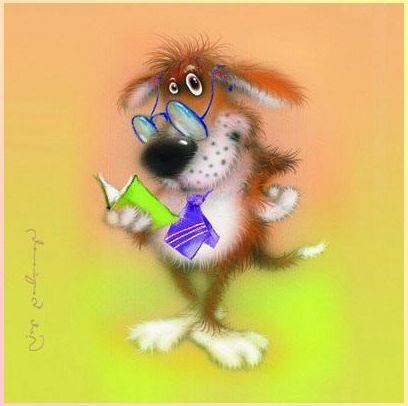

- Ввести понятие цилиндрической поверхности, цилиндра и его элементов (боковая поверхность, основания, образующие, ось, высота, радиус)
- Вывести формулы для вычисления площадей боковой и полной поверхностей цилиндра; рассмотреть типовые задачи по изучаемой теме

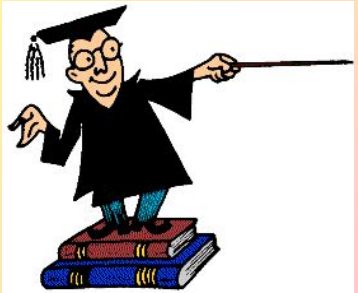

Сегодня на уроке:

- Понятие цилиндрической поверхности, цилиндра
- Понятие осевого сечения цилиндра, его свойства
- Неосевые сечения цилиндра
- Понятие равностороннего цилиндра
- Понятие касательной плоскости цилиндра
- Развертка цилиндра
- Формулы боковой и полной поверхности цилиндра
- Решение задач

Понятие цилиндрической поверхности, цилиндра

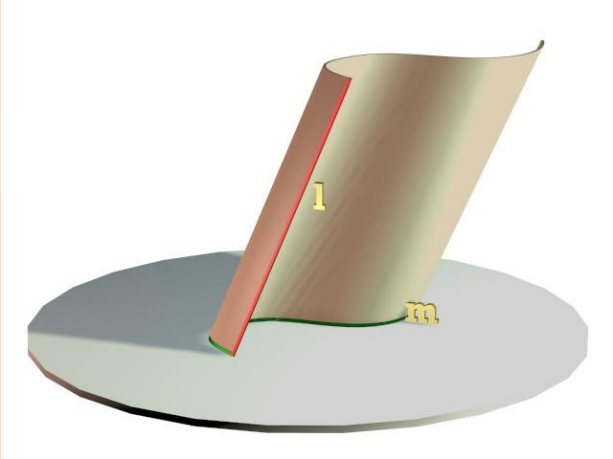

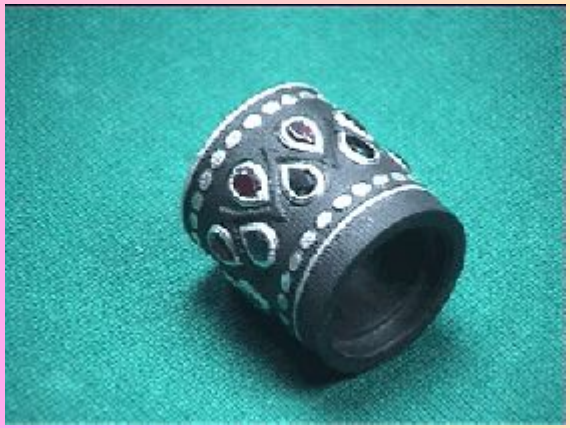

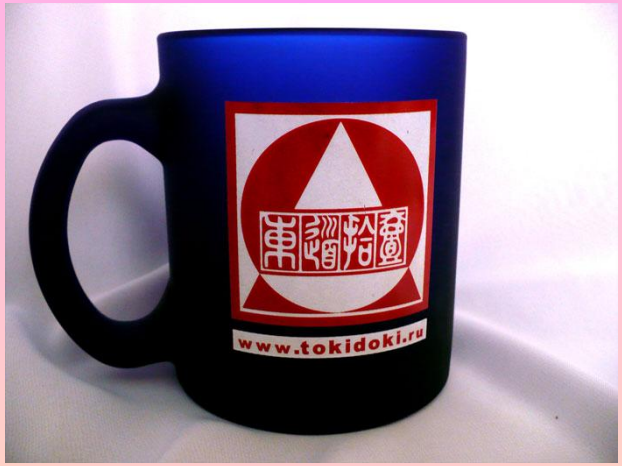

Понятие цилиндрической поверхности, цилиндра

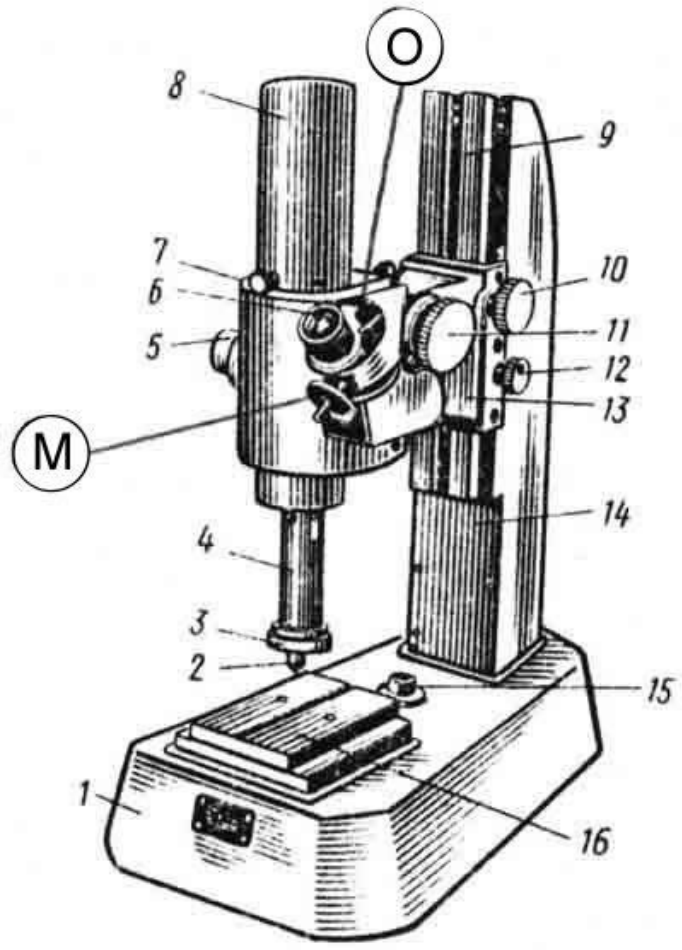

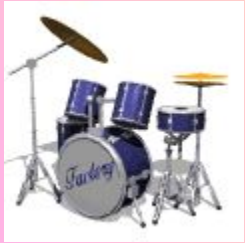

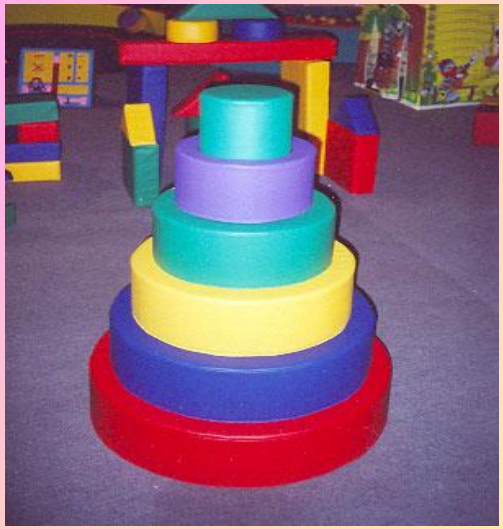

Понятие цилиндрической поверхности, цилиндра

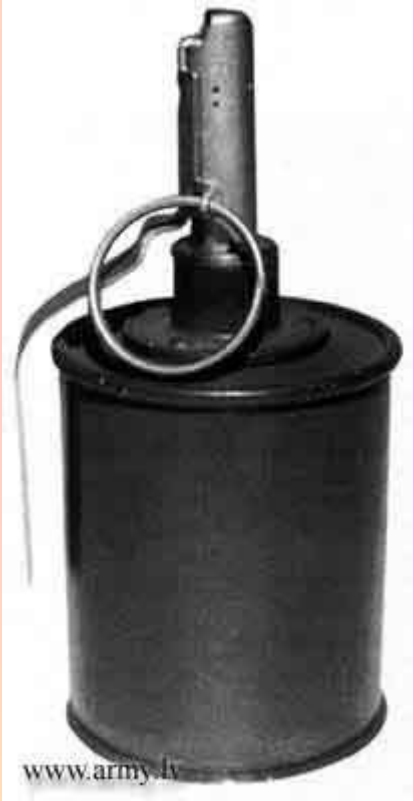

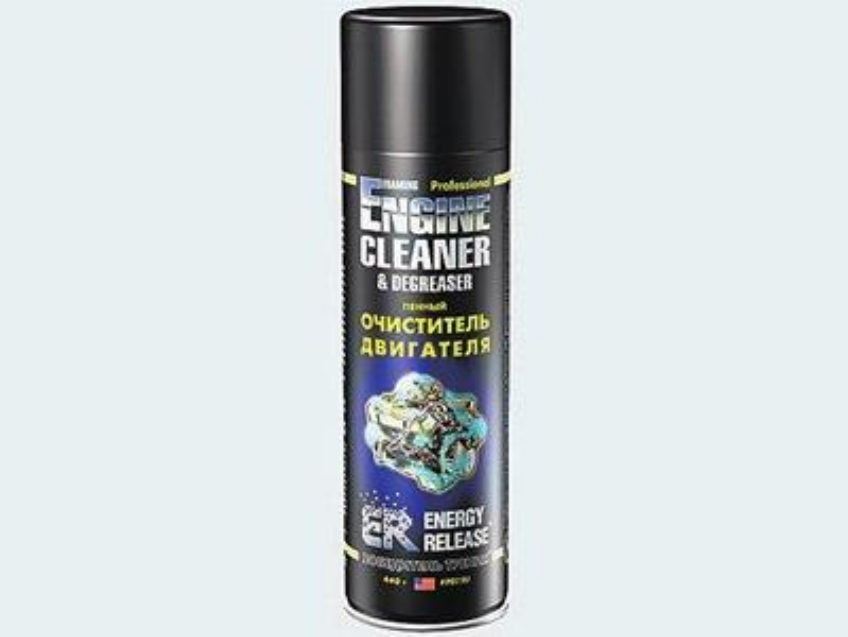

Понятие цилиндрической поверхности, цилиндра

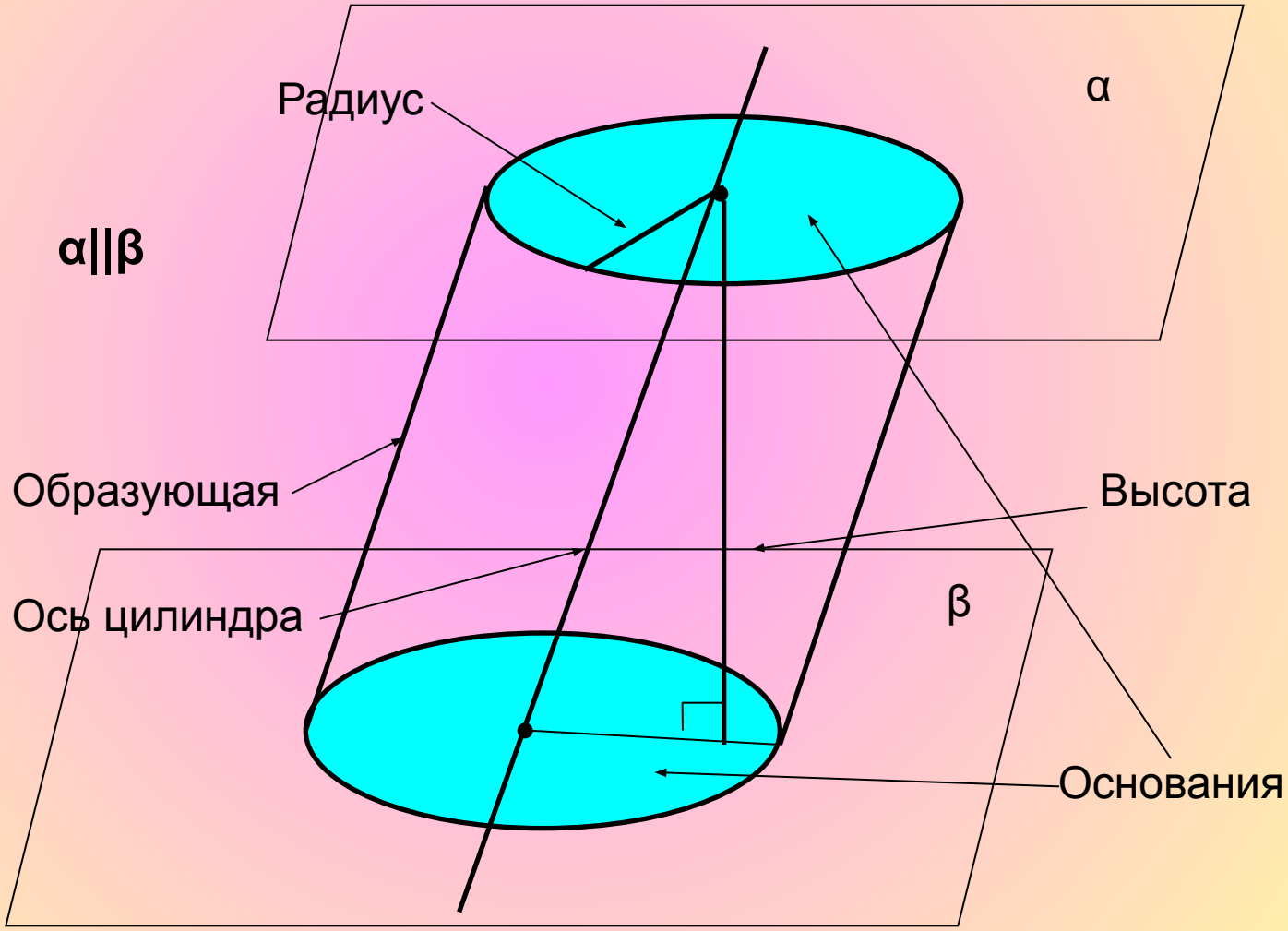

Понятие цилиндрической поверхности, цилиндра

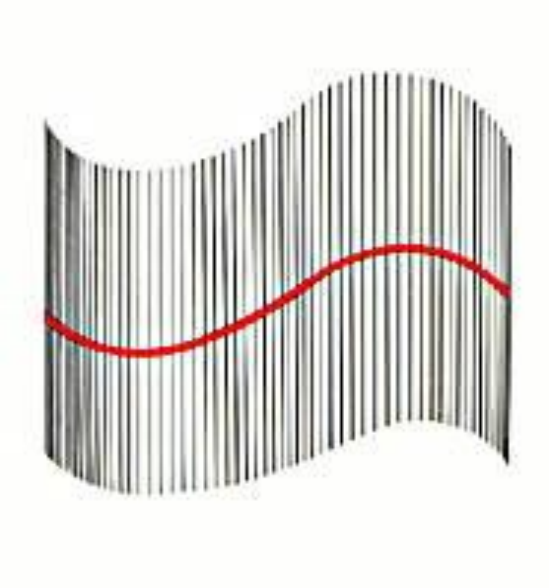

Цилиндрическая поверхность

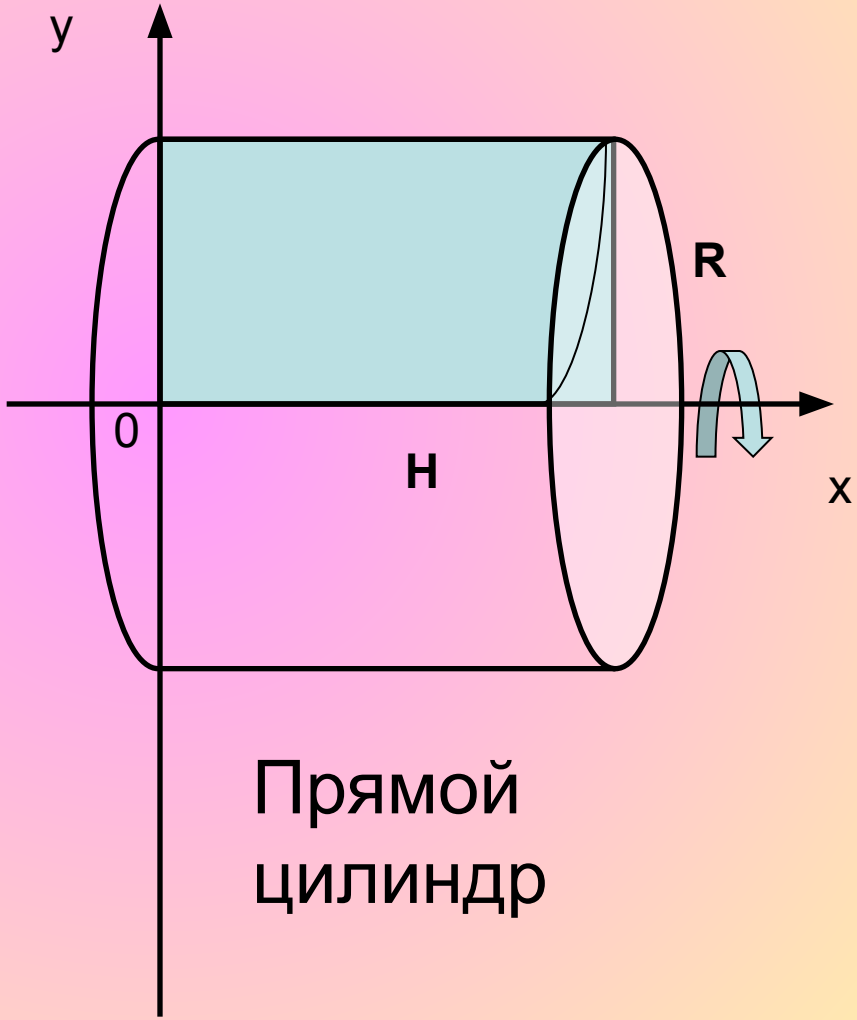

Прямой цилиндр

Сечения цилиндра

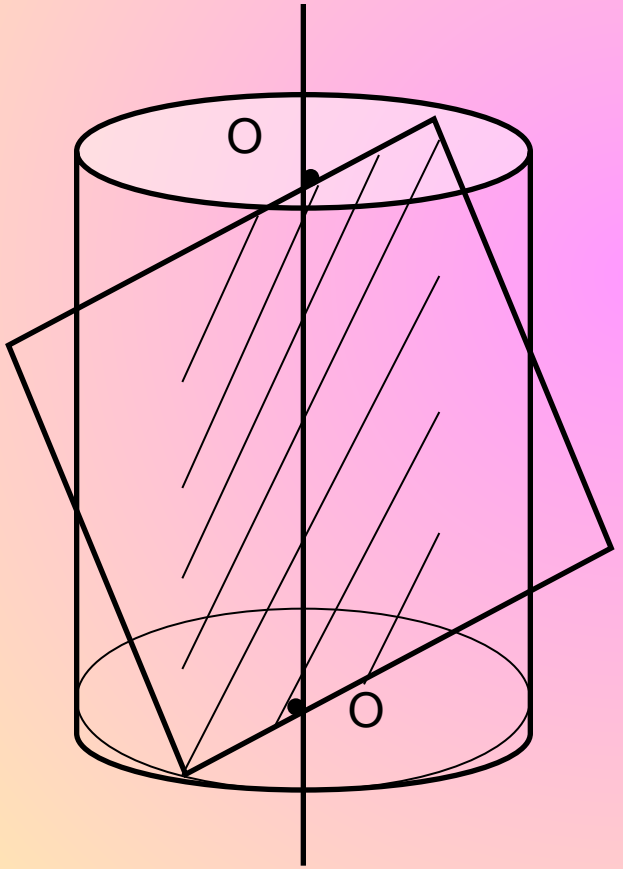

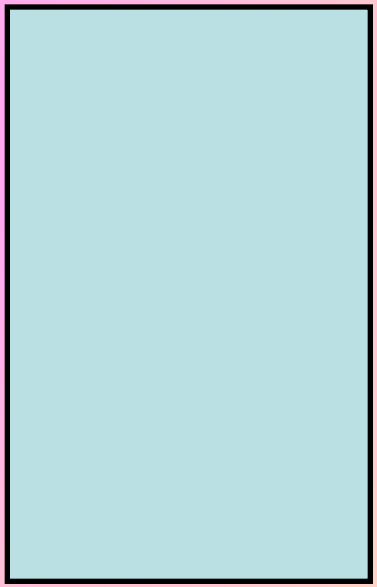

- **Осевое сечение - прямоугольник**

Любые два осевых сечения цилиндра равны между собой

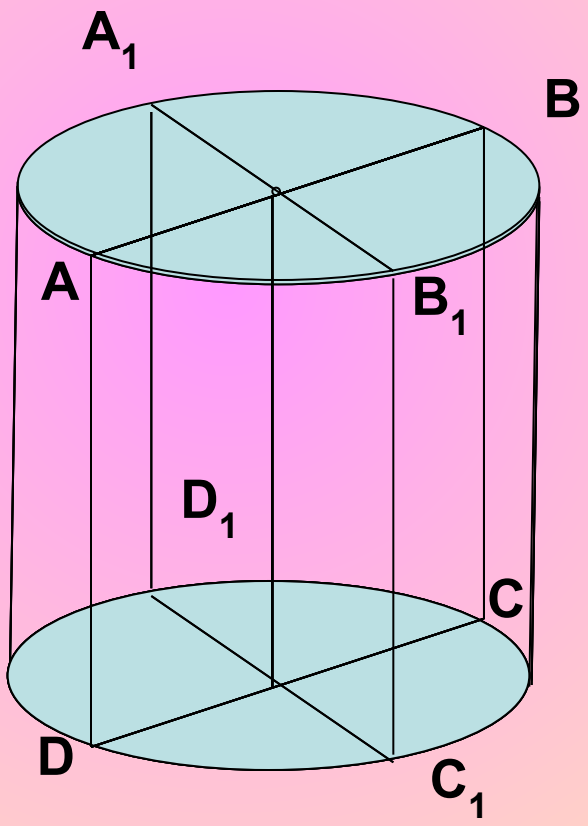

$S(ABCD)=S(A_1B_1C_1D_1)$

Сечение цилиндра плоскостью, перпендикулярной к оси цилиндра

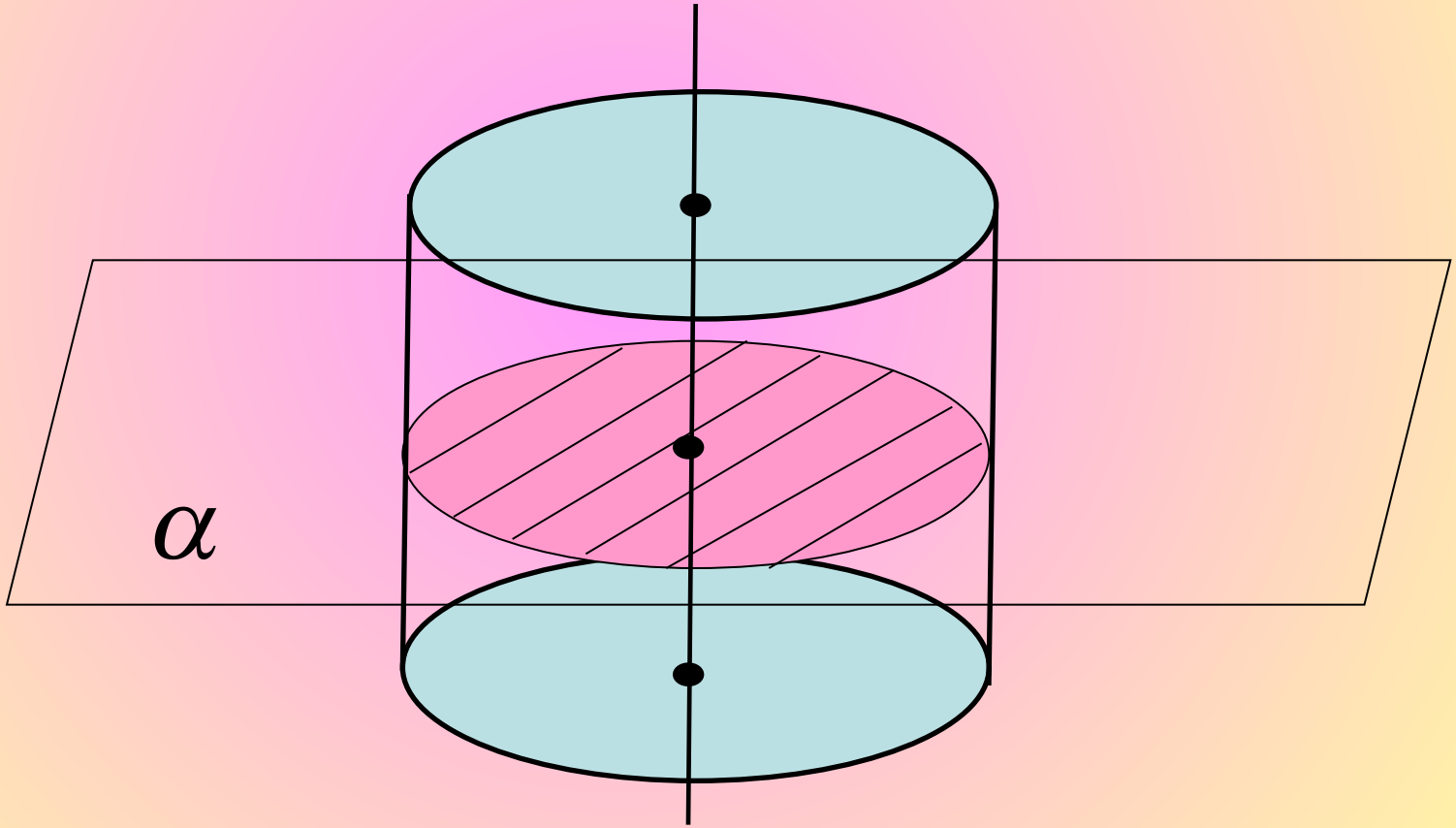

Сечения, параллельные оси цилиндра - прямоугольники

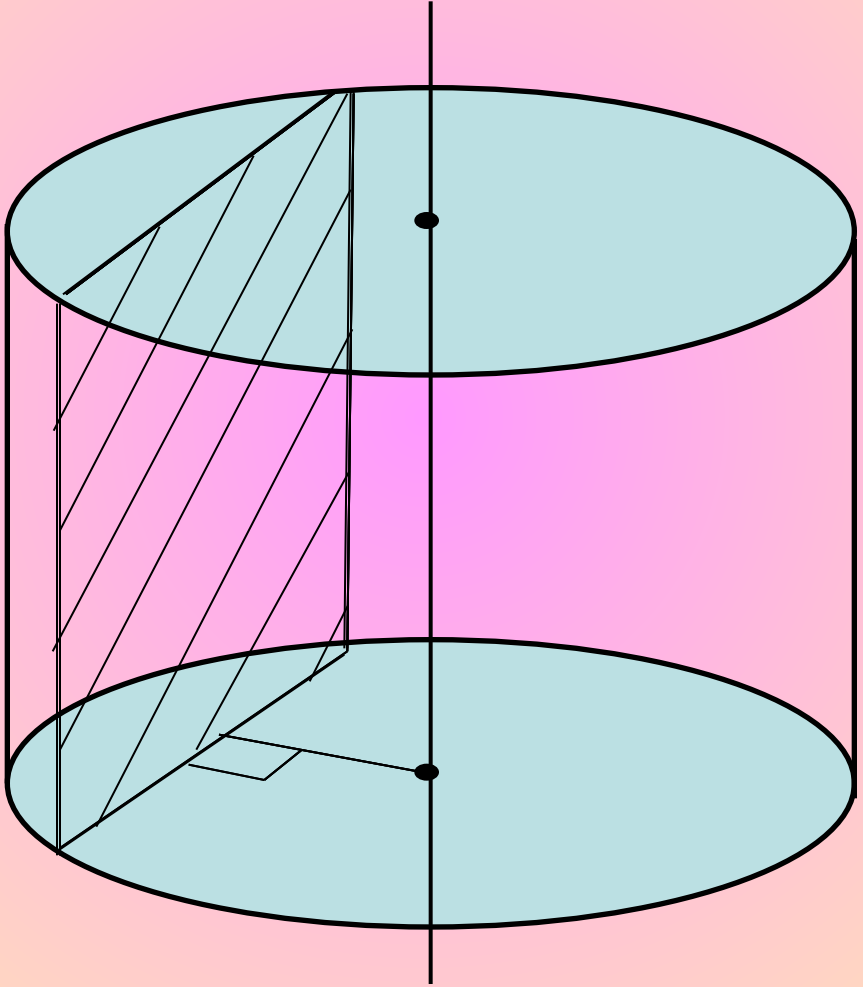

Равносторонний цилиндр

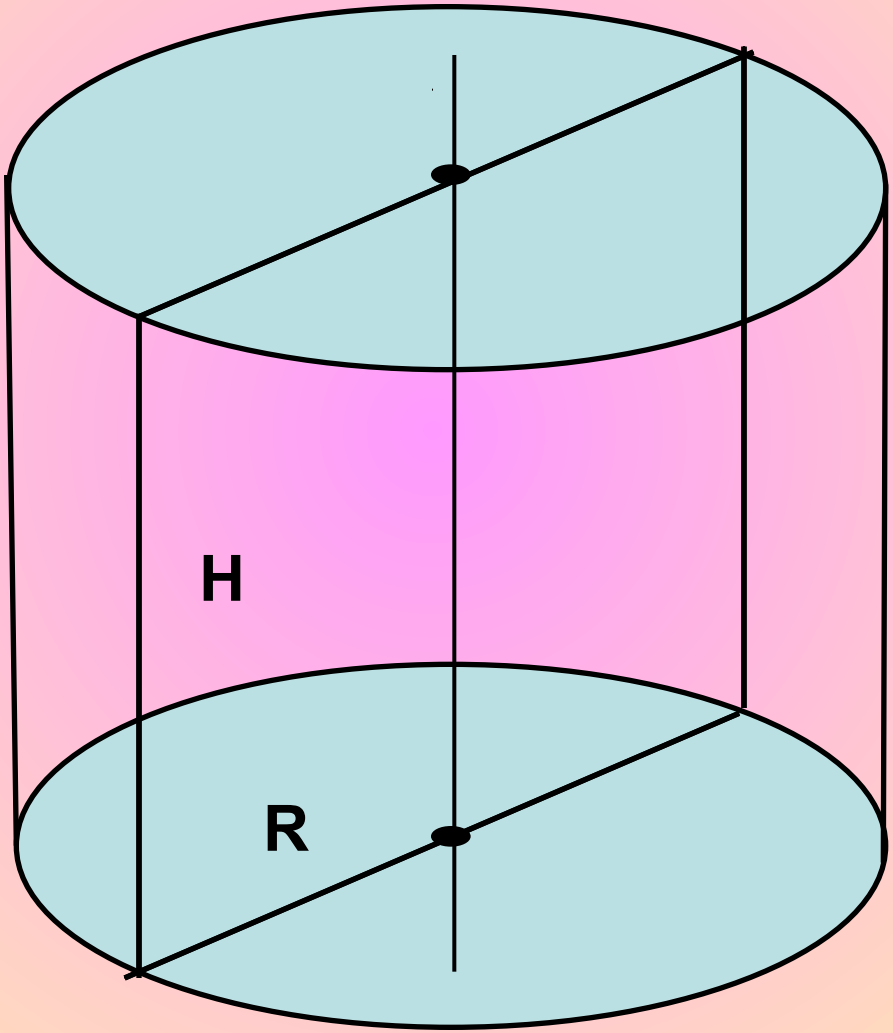

H = 2R

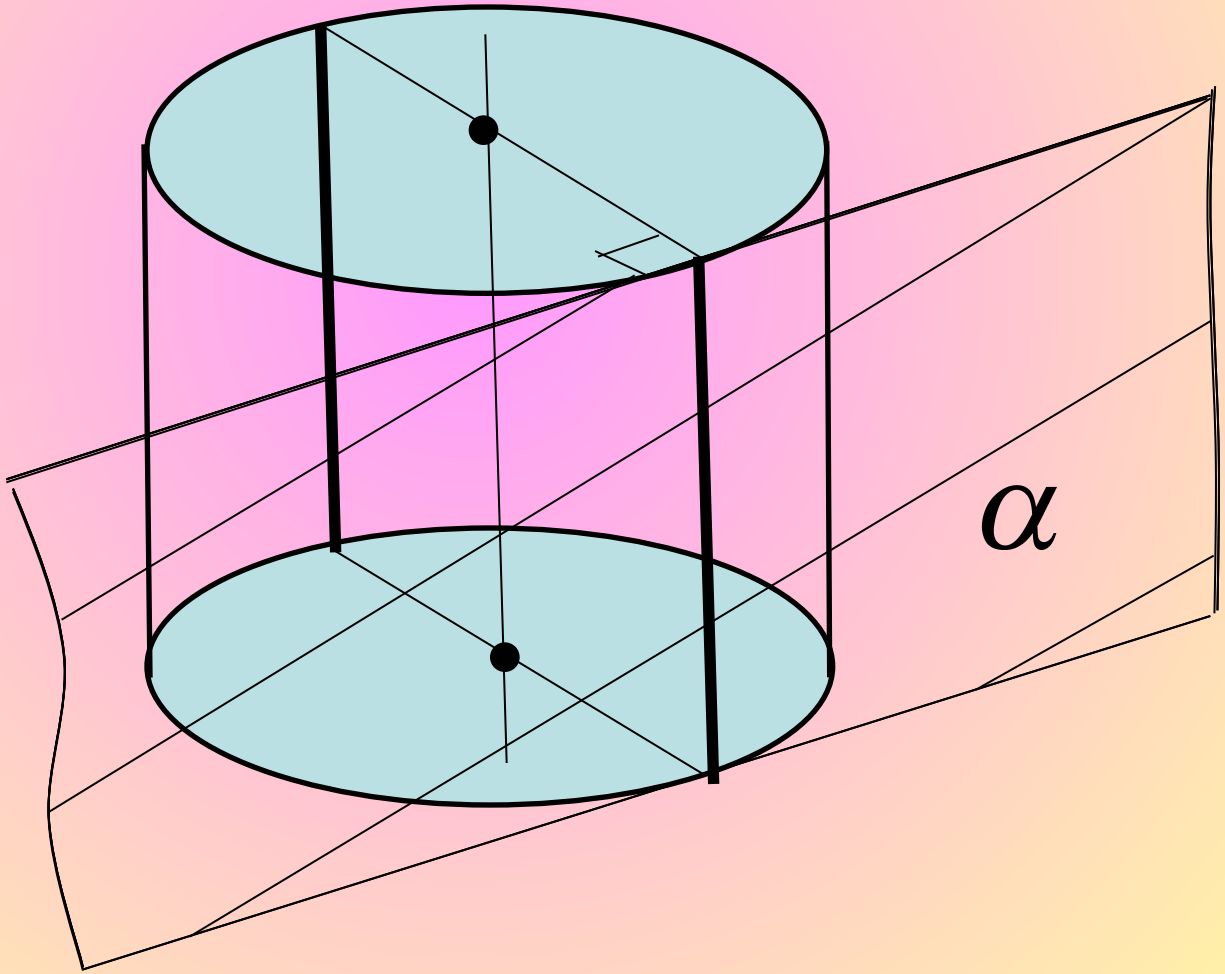

Касательная плоскость цилиндра – плоскость проходящая через образующую цилиндра, перпендикулярная осевому сечению, проведенному через ту же образующую

Площадь боковой поверхности цилиндра

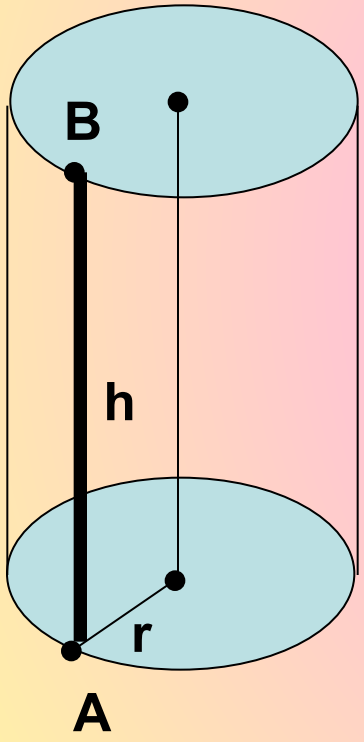

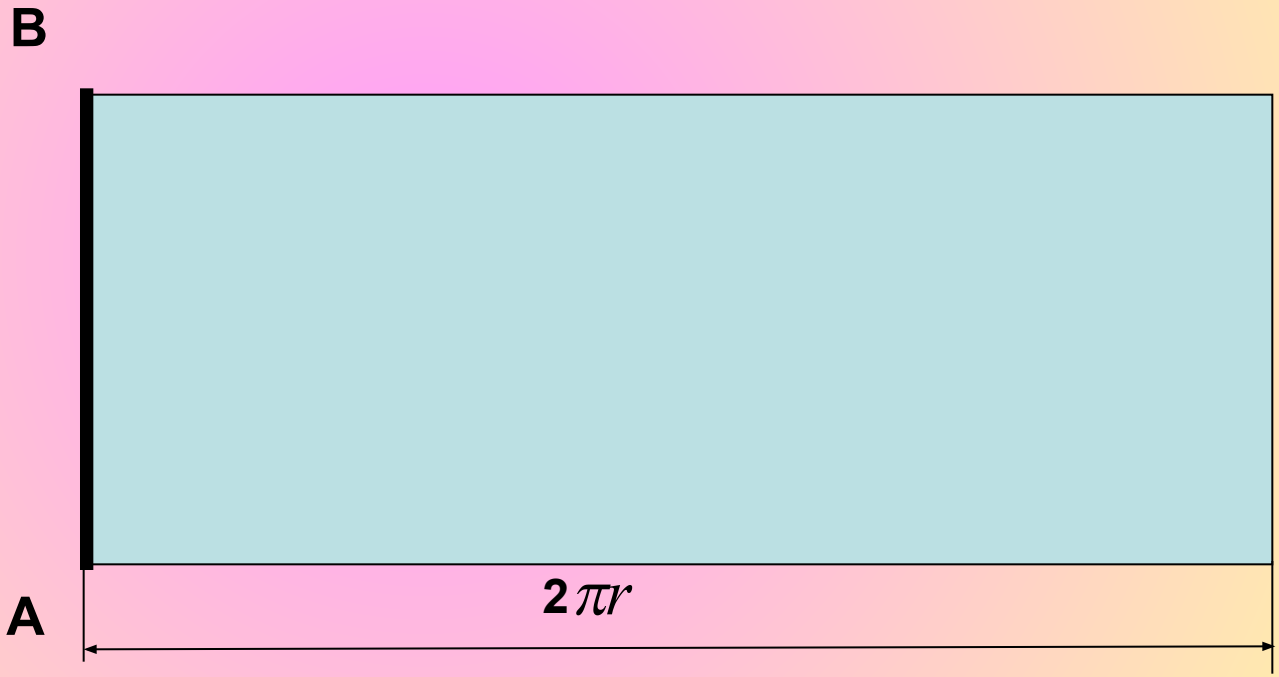

$$S = 2\pi r\ h$$

Развертка цилиндра. Площадь полной поверхности цилиндра

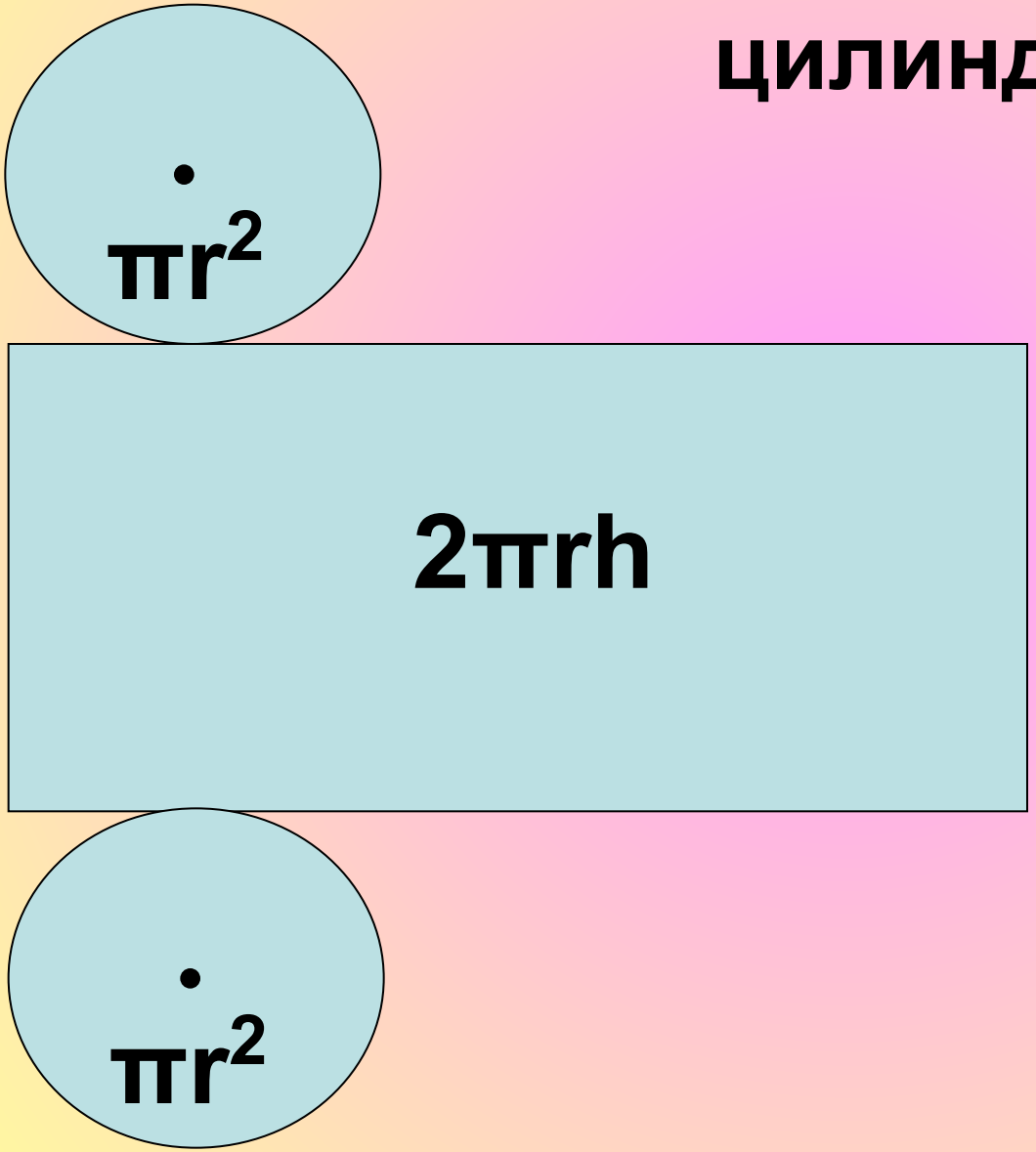

$$S_{полн} = 2\pi rh + 2\pi r^2$$

Найти площадь полной поверхности цилиндра

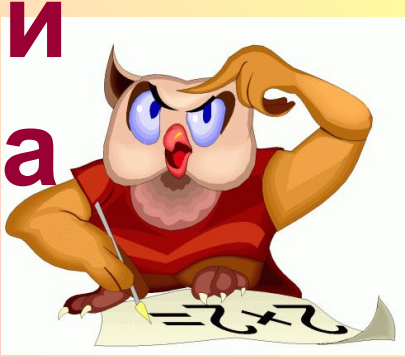

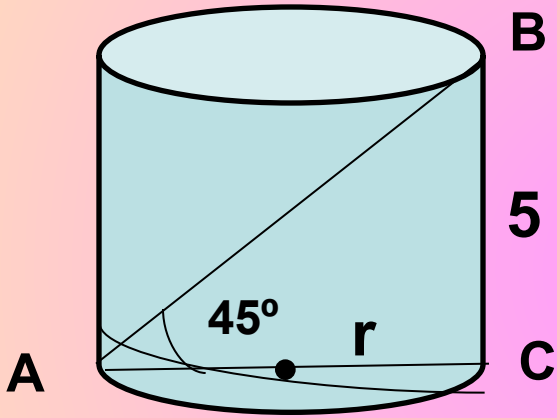

△ABC - прямоугольный

△ ABC - равнобедренный

BC=AC=5

r=2,5

$S=2\pi r(h+r)$

$S=2\pi\cdot 2,5(5 + 2,5)= 5\pi\cdot 7,5 = 37,5\pi$

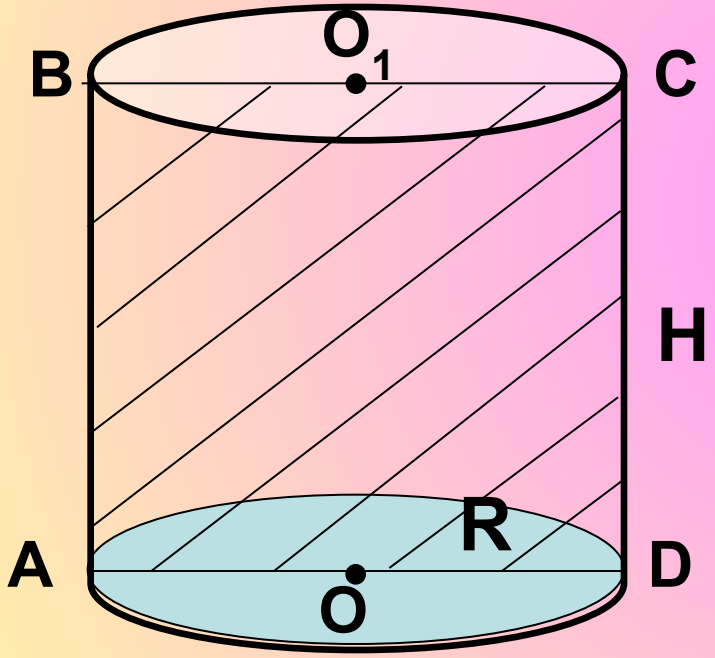

Площадь осевого сечения цилиндра равна 10 м^2, а площадь основания равна 5 м^2. Найдите высоту цилиндра.

$$\begin{cases} \pi R^2 = 5, \\ 2R \cdot H = 10 \end{cases}$$

$$R = \frac{5}{H}$$

$$\pi \cdot \left(\frac{5}{H}\right)^2 = 5$$

$$H = \sqrt{5\pi} \text{ м}$$

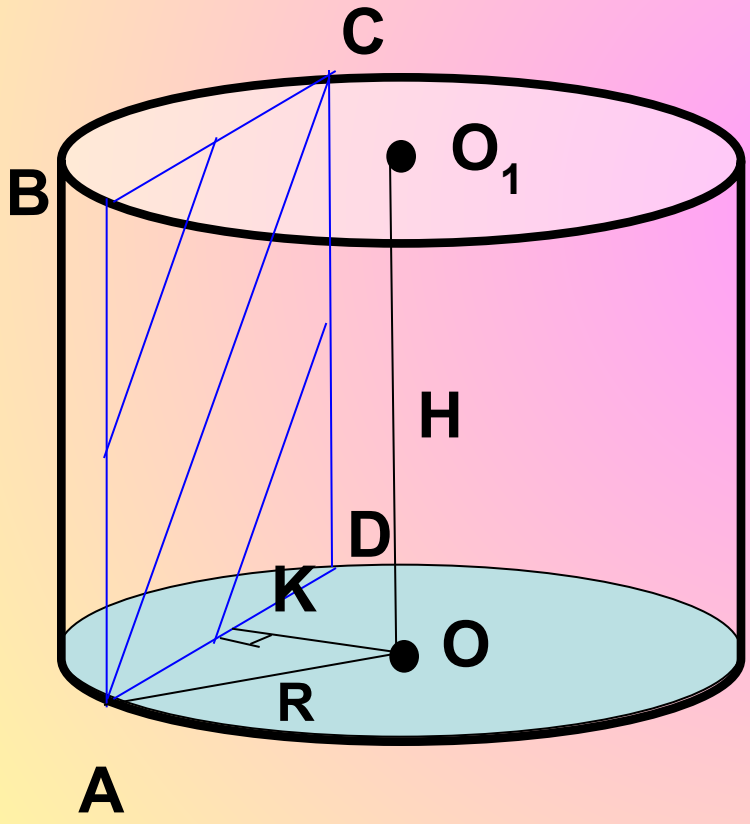

Высота цилиндра равна 8 см, радиус равен 5 см. Найдите площадь сечения цилиндра плоскостью, параллельной его оси, если расстояние между этой плоскостью и осью цилиндра равно 3 см.

ABCD- прямоугольник

S_{ABCD}= AB·AD, H=AB=8 см.

OK- расстояние от O до AD

OK⊥AD, AK=KD, AK=4 см

AD=8 см S_{ABCD}=8·8=64 ($см^2$)

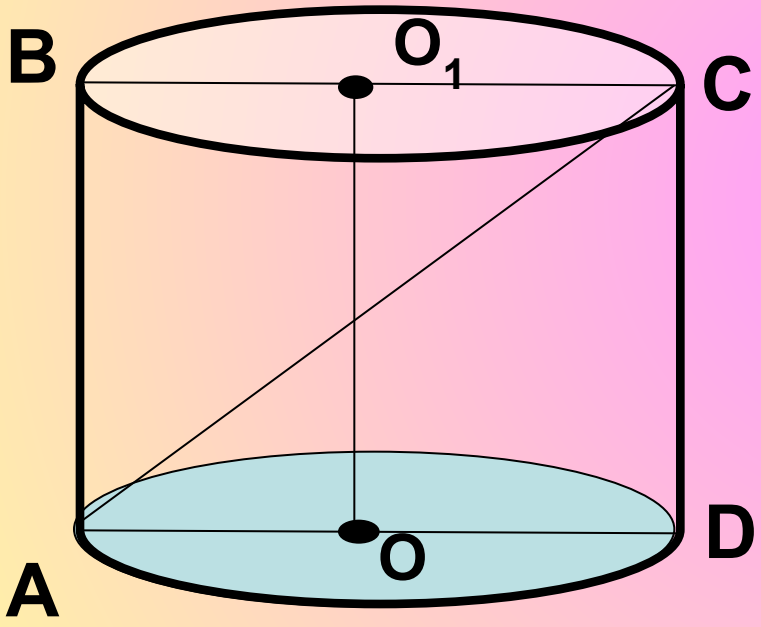

Осевое сечение цилиндра – квадрат, диагональ которого равна 20 см. Найдите: а) высоту цилиндра; б) площадь основания цилиндра.

ABCD-квадрат

H=CD, CD=AD

$2CD^2=AC^2$

$CD=10\sqrt{2}$ см

$R=0,5AD=5\sqrt{2}$ см

$$S=\pi R^2$$

$S=50\pi$ см^2

Какая фигура получается в сечении цилиндра плоскостью, проходящей перпендикулярно оси цилиндра?

Круг

Какая фигура получается в сечении цилиндра плоскостью, проходящей через ось цилиндра?

Прямоугольник

Чему равна площадь осевого сечения равностороннего цилиндра, высота которого равна 6 см?

36 см^2

Домашнее задание

П. 53, 54, № 522, 524, 526.

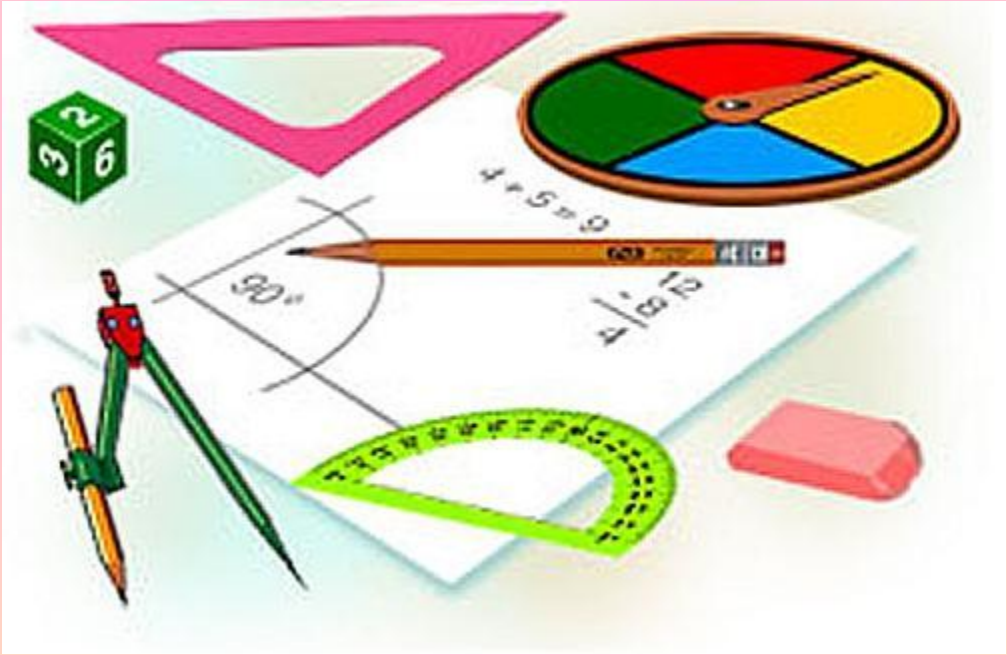

Библиография

- Л.С. Атанасян, В.Ф. Бутузов, С.Б. Кадомцев «Геометрия, 10-11», М., Просвещение, 2007
- В.Я. Яровенко «Поурочные разработки по геометрии», Москва, «ВАКО», 2006

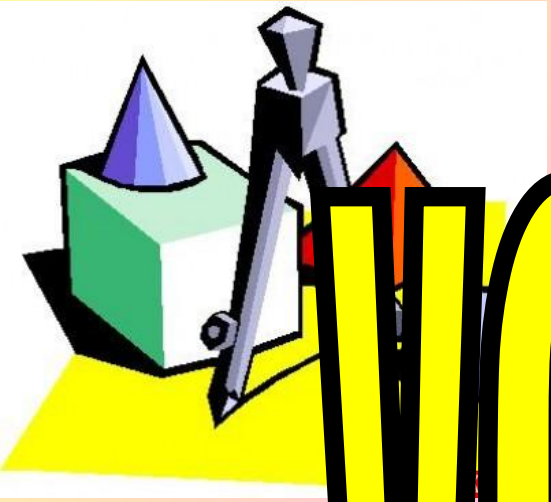

УСПЕХОВ!

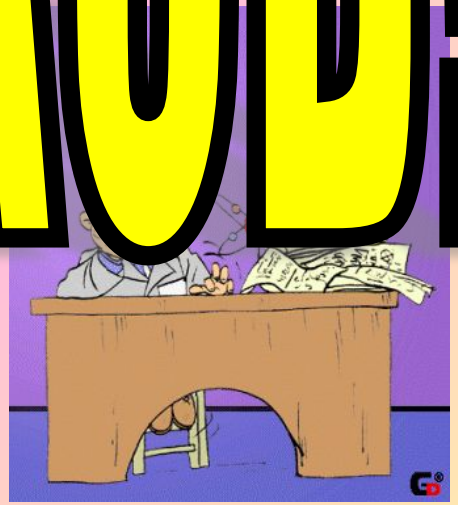