Сингапайская СОШ

Урок геометрии

Сумма углов треугольника

Выполнила:
Заворина Анастасия Витальевна,
ученица 7класса
Руководитель : Баталова Оксана Владимировна

2010

Теорема: Сумма углов треугольника равна 180°

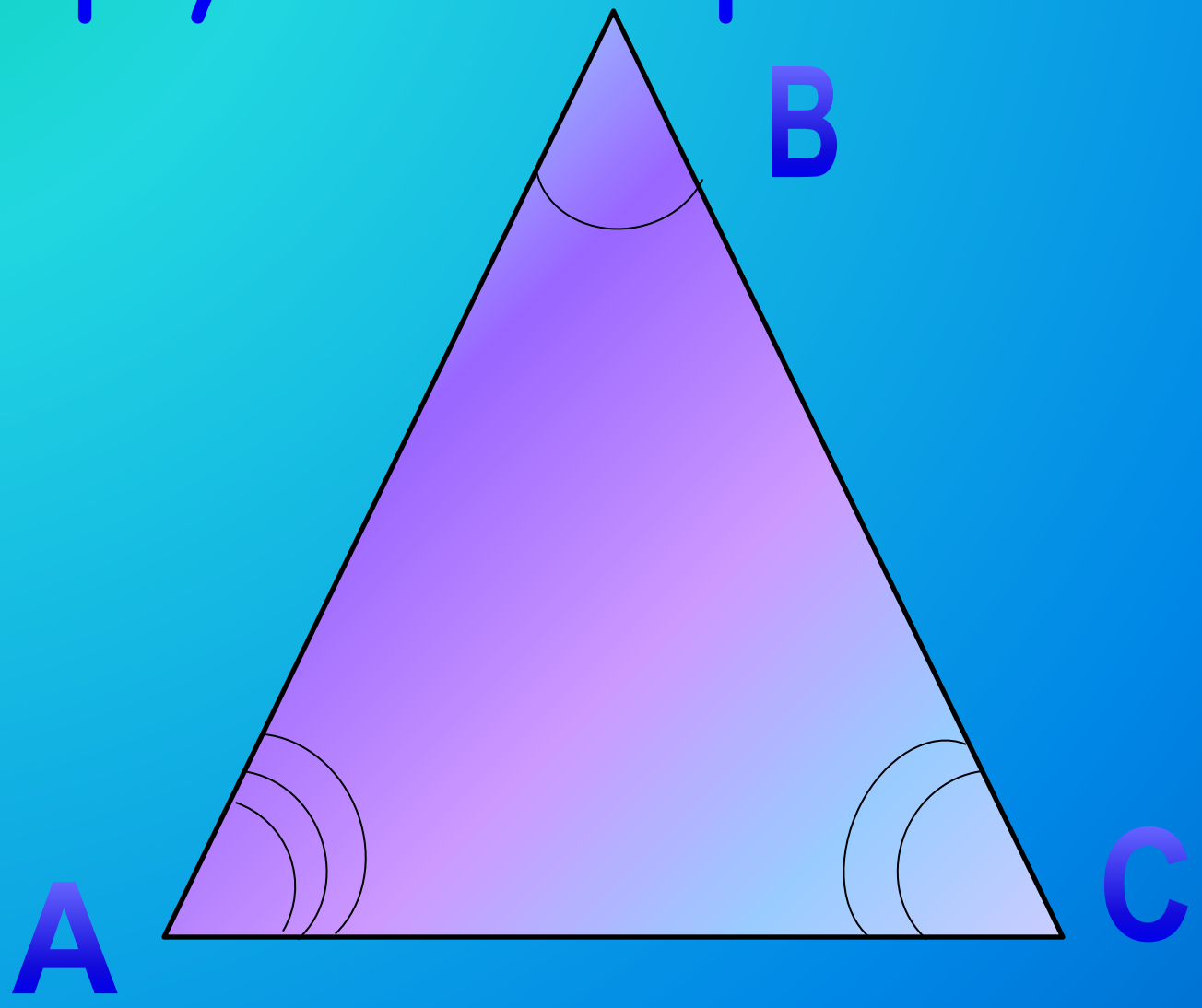

Проведем прямую **a** параллельно стороне **AC**

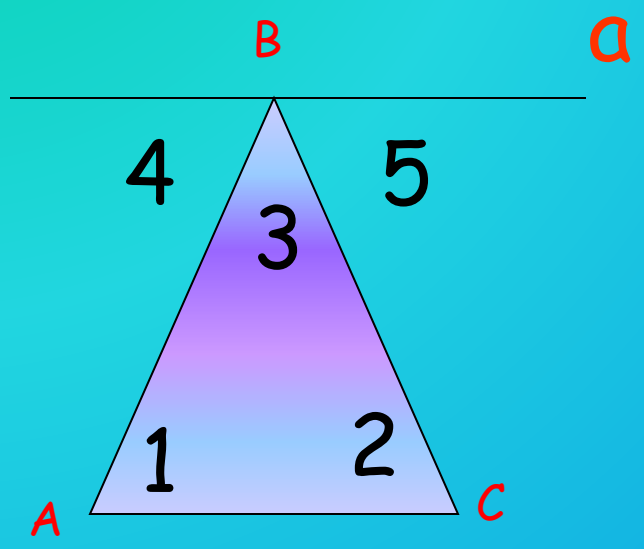

$$\angle 4 + \angle 3 + \angle 5 = 180^\circ$$

Составляют развернутый угол

$$\angle 1 = \angle 4$$ Внутренние накрест лежащие углы

$$\angle 2 = \angle 5$$ Внутренние накрест лежащие углы

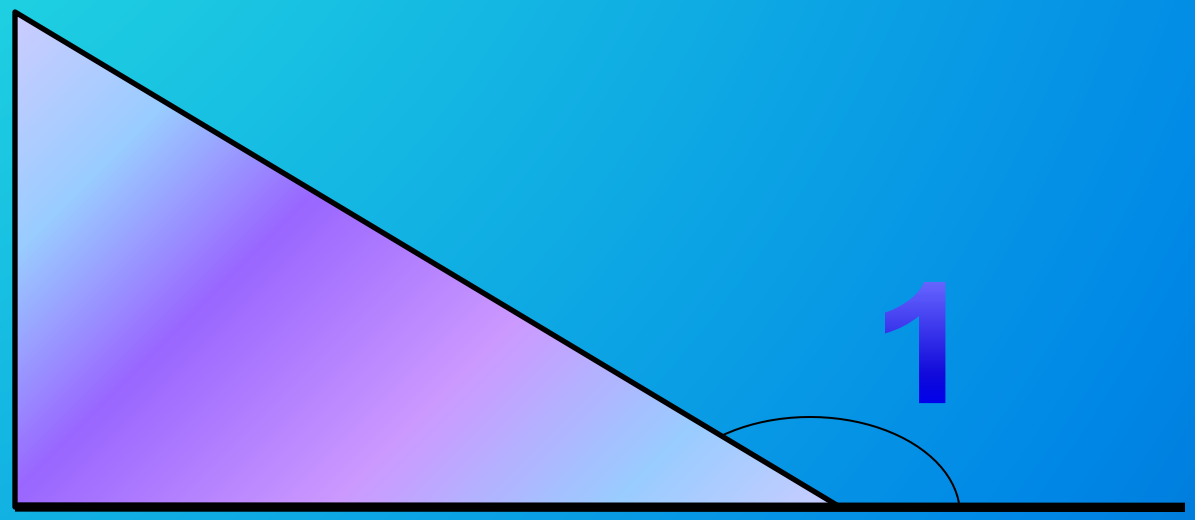

Внешний угол треугольника – это угол, смежный с внутренним углом треугольника

‹1-внешний угол.

Свойство внешнего угла треугольника

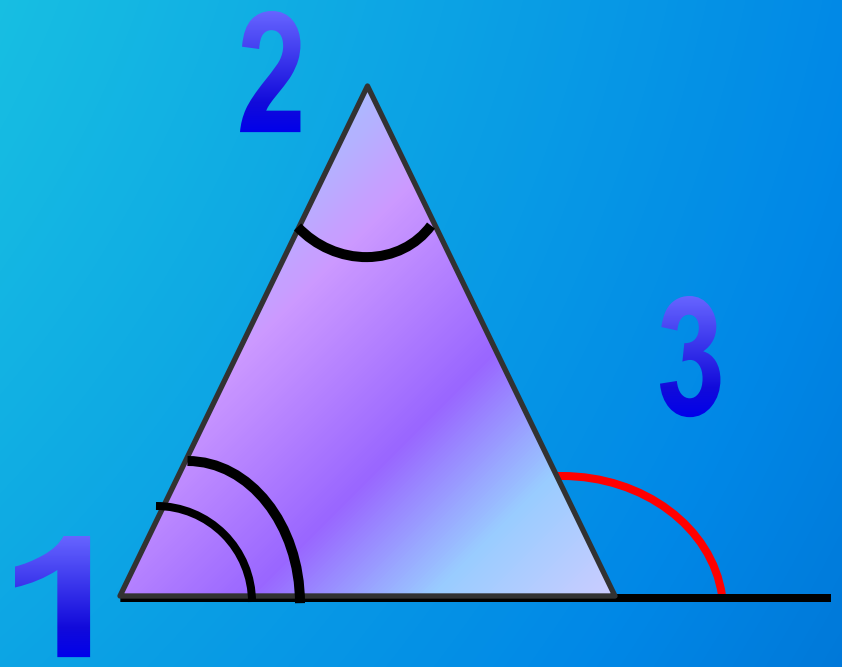

- **Внешний угол треугольника равен сумме двух углов треугольника, не смежных с ним.**

$\angle 3 = \angle 1 + \angle 2$

Виды треугольника

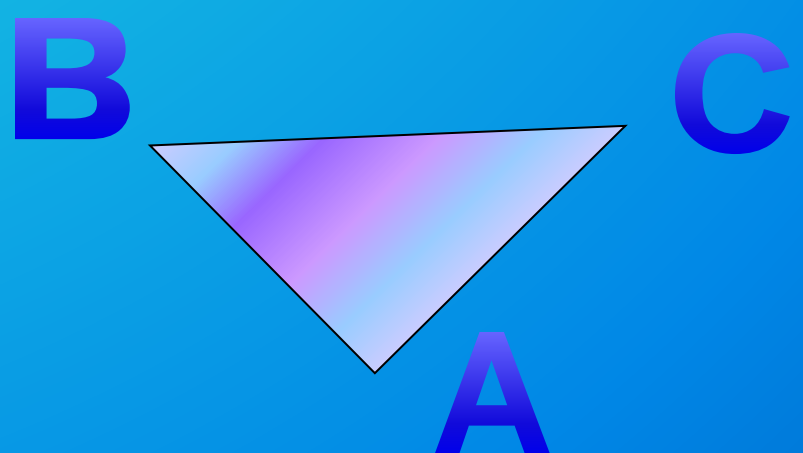

Треугольник называется **остроугольным**, если все три угла треугольника острые.

Треугольник называется **тупоугольным**, если один из его углов тупой.

Треугольник называется **прямоугольным**, если один из его углов прямой.

Проверь себя!

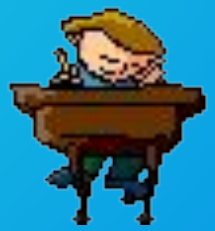

Найдите

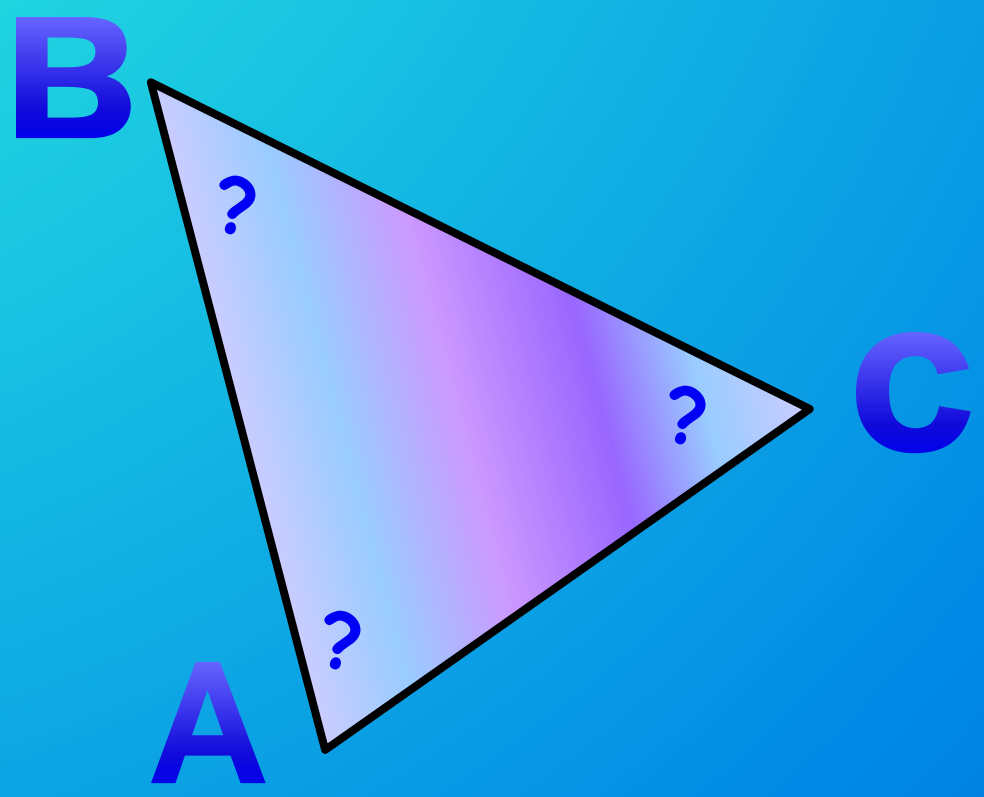

Углы △ ABC относятся так, как 1:4:7

Решение:

Пусть А Х, В 4х,С 7х.

$x+4x+7x=180^{0}$

$12x=180^{0}$

$X=15^{0}$-А

1)$15*4=60^{0}$-В

2)$15*7=105^{0}$-С

Ответ:А-15^{0},В-60^{0},С-105^{0}.

Найдите

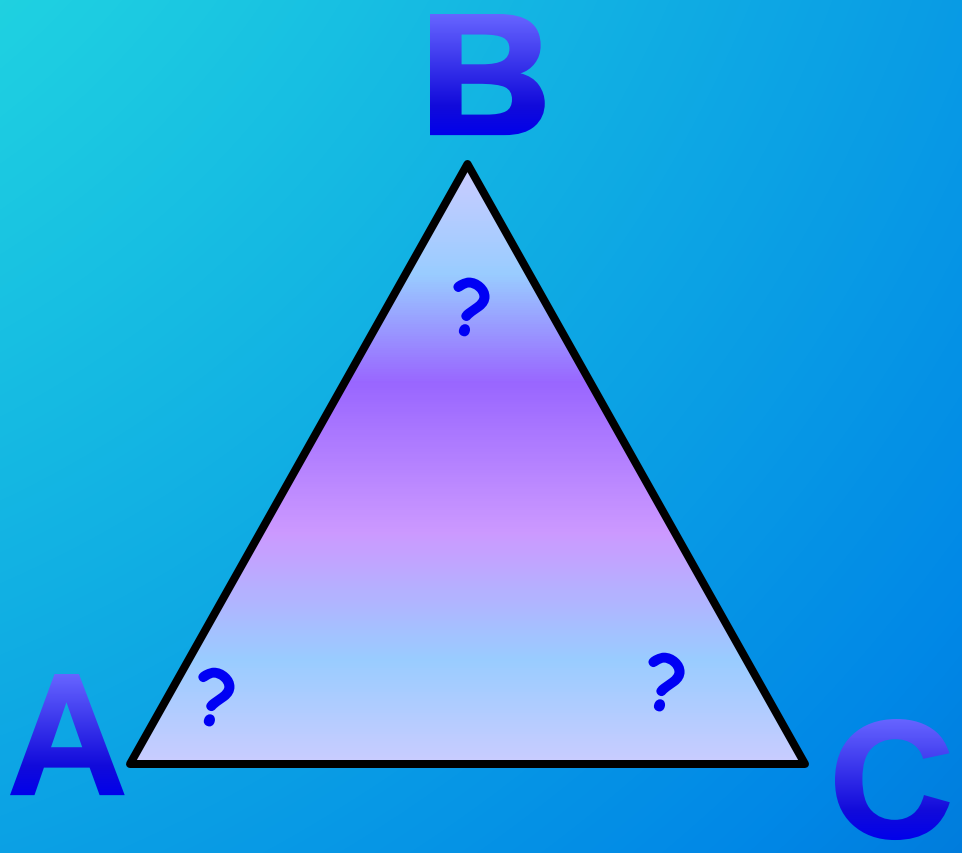

Углы △ ABC относятся так, как 2:3:4

Решение:

Пусть А 2х,В 3х,С 4х.

2х+3х+4х=180

9х=180

Х=20-1 часть

1)20*2=40°-А

2)20*3=60°-В

3)20*4=80°-С

Ответ:А-40°,В-60°,С-80°.

Найдите

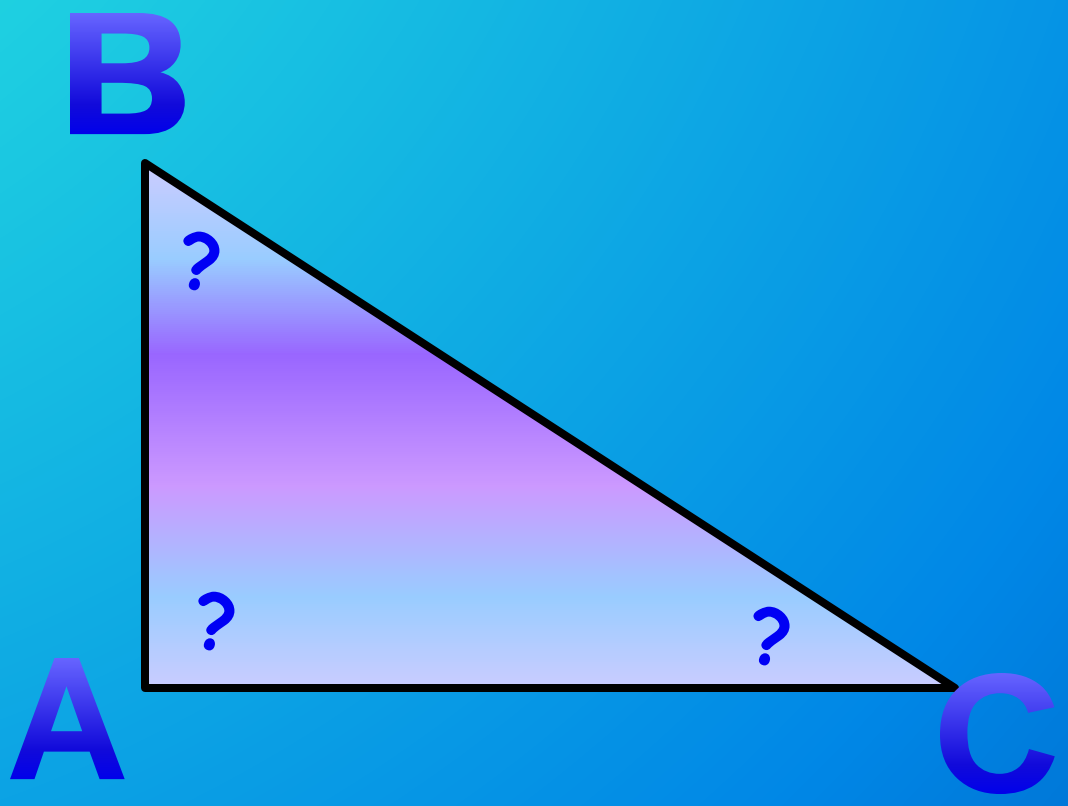

Углы △ ABC относятся так, как 6:3:1

Решение:

Пусть А 6х,В 3х,С 1х.

6х+3х+х=180

10х=180°

Х=18°-С

1)18*6=108°-А

2)18*3=54°-В

Ответ:А-108°,В-54°,С-18°.

Сколько?

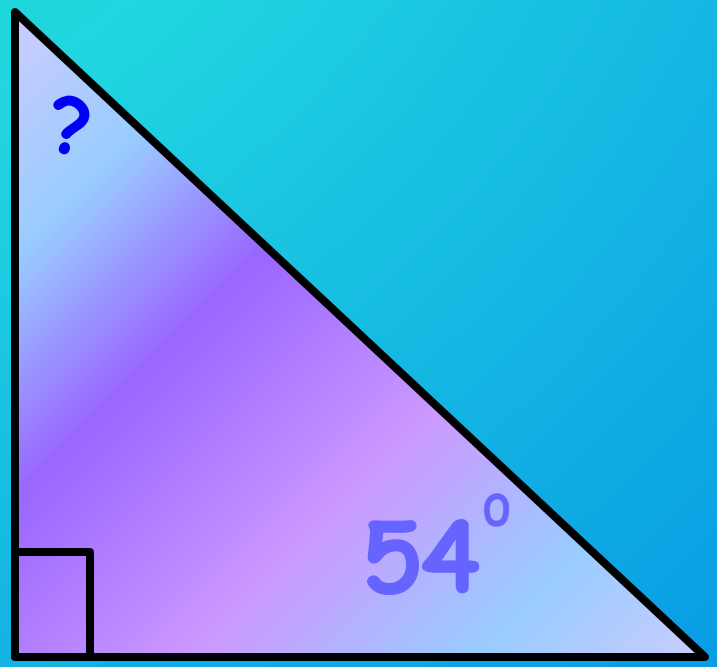

36°

40°

46°

Сколько?

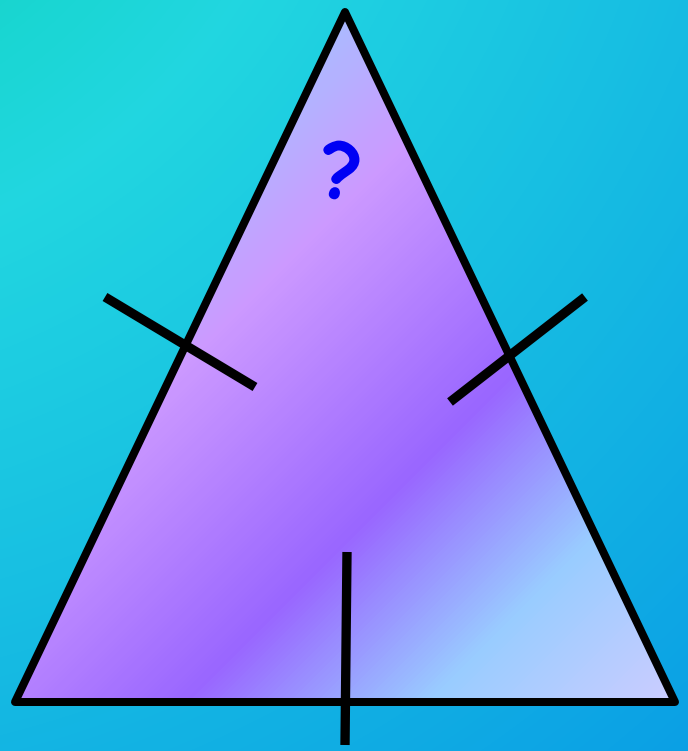

55°

60°

66°

Сколько?

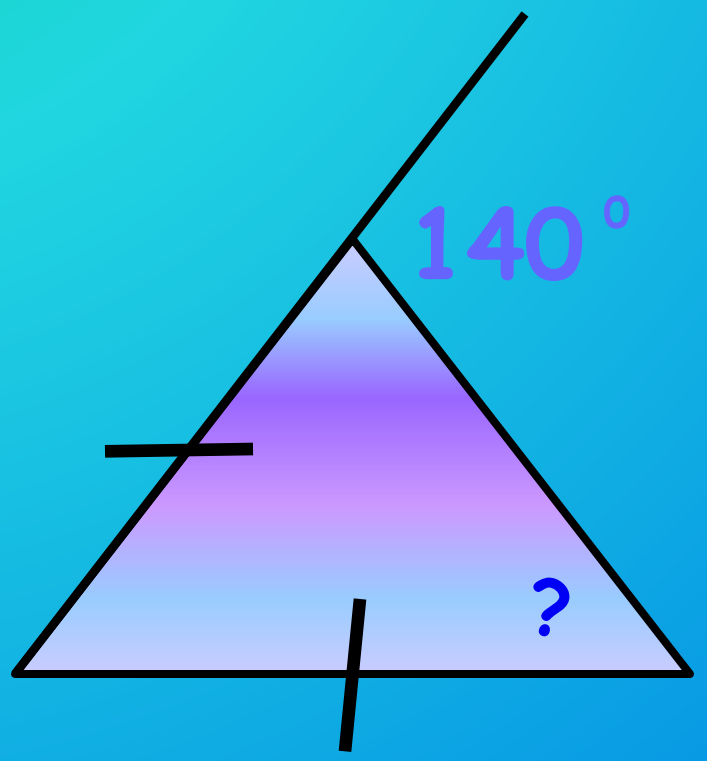

70°

40°

60°

Сколько?

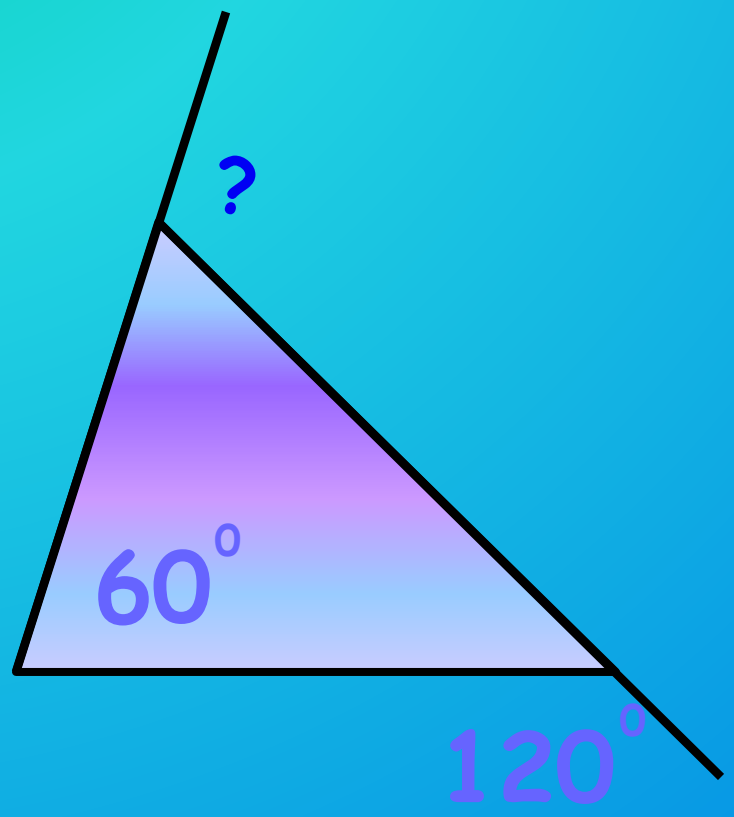

120°

130°

110°

Сколько?

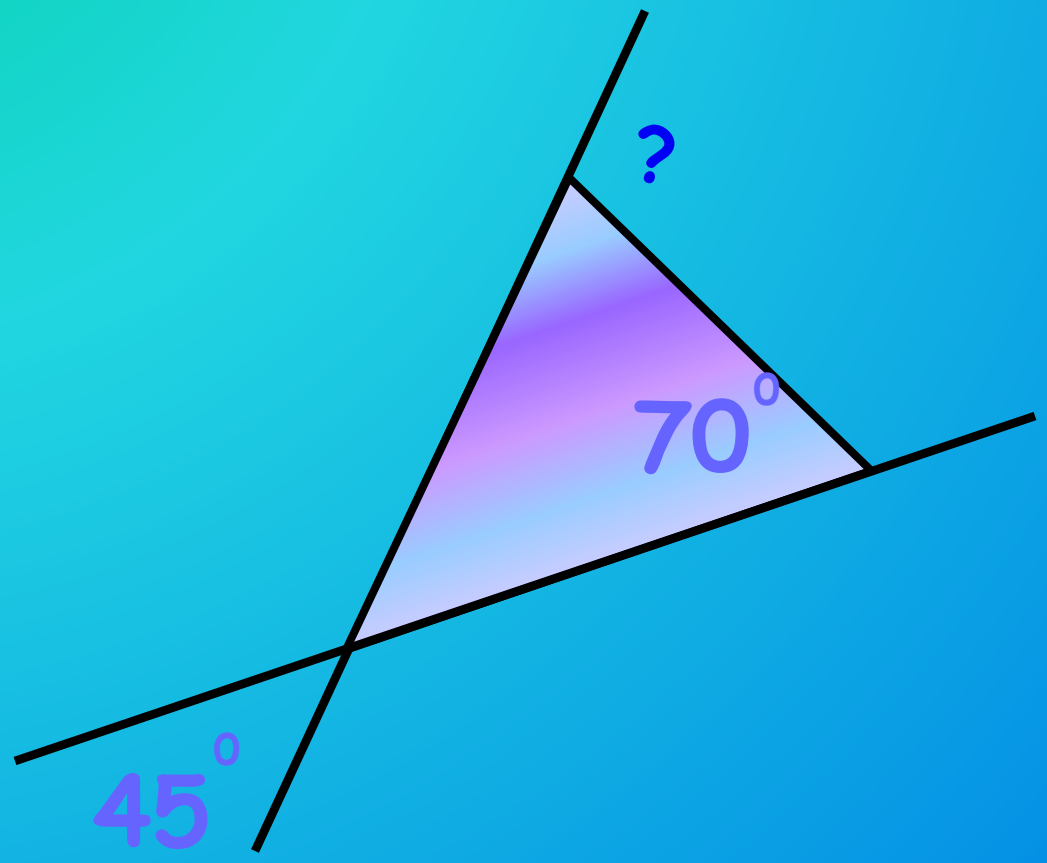

120°

115°

130°

Вы успешно справились с заданием

Молодцы

Список литературы:

1 .Геометрия,7-9:Учеб.для общеобразоват. учреждений/Л.С. Атанасян, В. Ф. Бутузов, С.Б.Кадомцев и др.-12-е изд.- М .: Просвещение, 2002.-384 с .: ил.-ISBN5-09-011083-2/

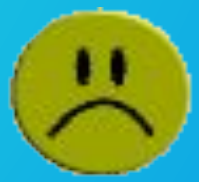

А может подумаете?

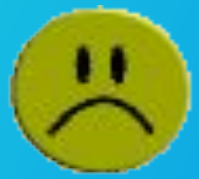

Подумай еще.

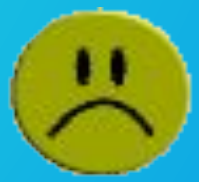

Вы не гении.

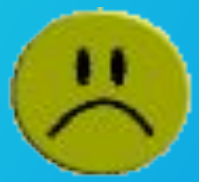

Плохо.

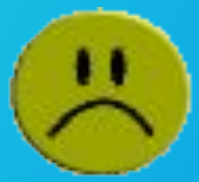

Неправильно.

Отличн

о!

Так держать!

Вы просто гении!

Хорошо!

Правильно!